Положительные и отрицательные числа

Задания для устного счета

Упражнение 19

6 класс

Назовите координаты точек

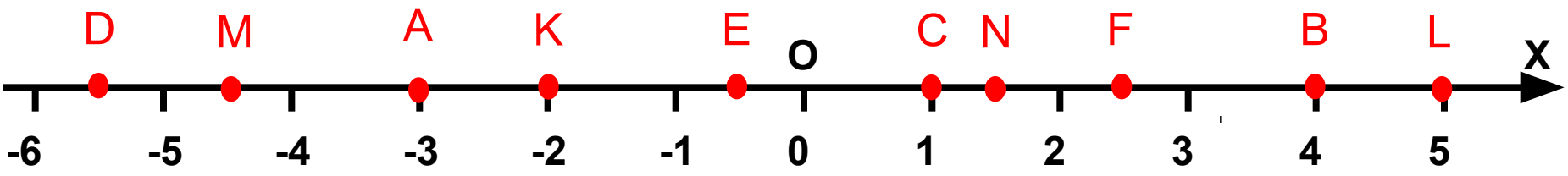

Назовите числа, противоположные данным:

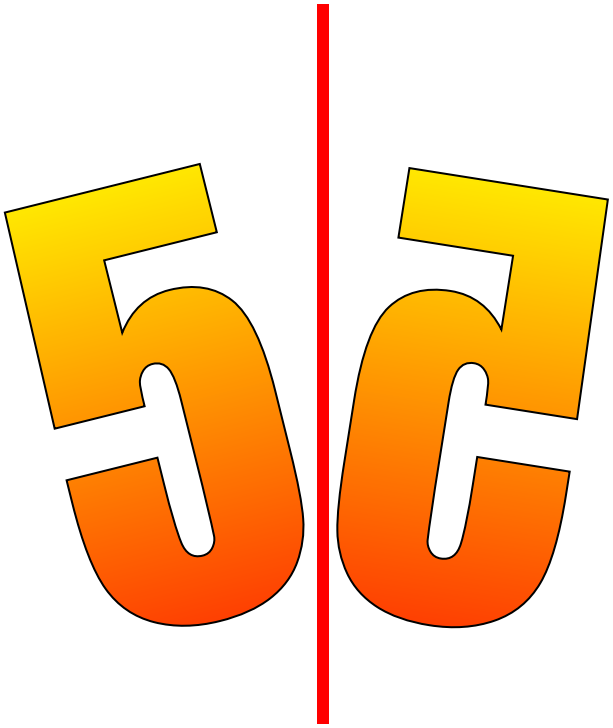

- Внимание! Числа будут появляться в автоматическом режиме через каждые 3 секунды.

Начать!

Назовите числа, противоположные данным:

Правильный ответ

2	-2
-18	18
-15	15
6	-6
-91	91
10	-10
12	-12

Чему равен модуль числа?

$x \geq 0$

Правильный ответ

$|x| = x$

Назовите числа и порядке возрастания

-34 18 -41 3 -9 0

Правильный ответ:

-41 -34 -9 0 3 18

Назовите числа и порядке убывания

-2 8,5 -1,8 3 -9,1 -9

Правильный ответ:

8,5 3 -1,8 -2 -9 -9,1