МАТЕМАТИКА

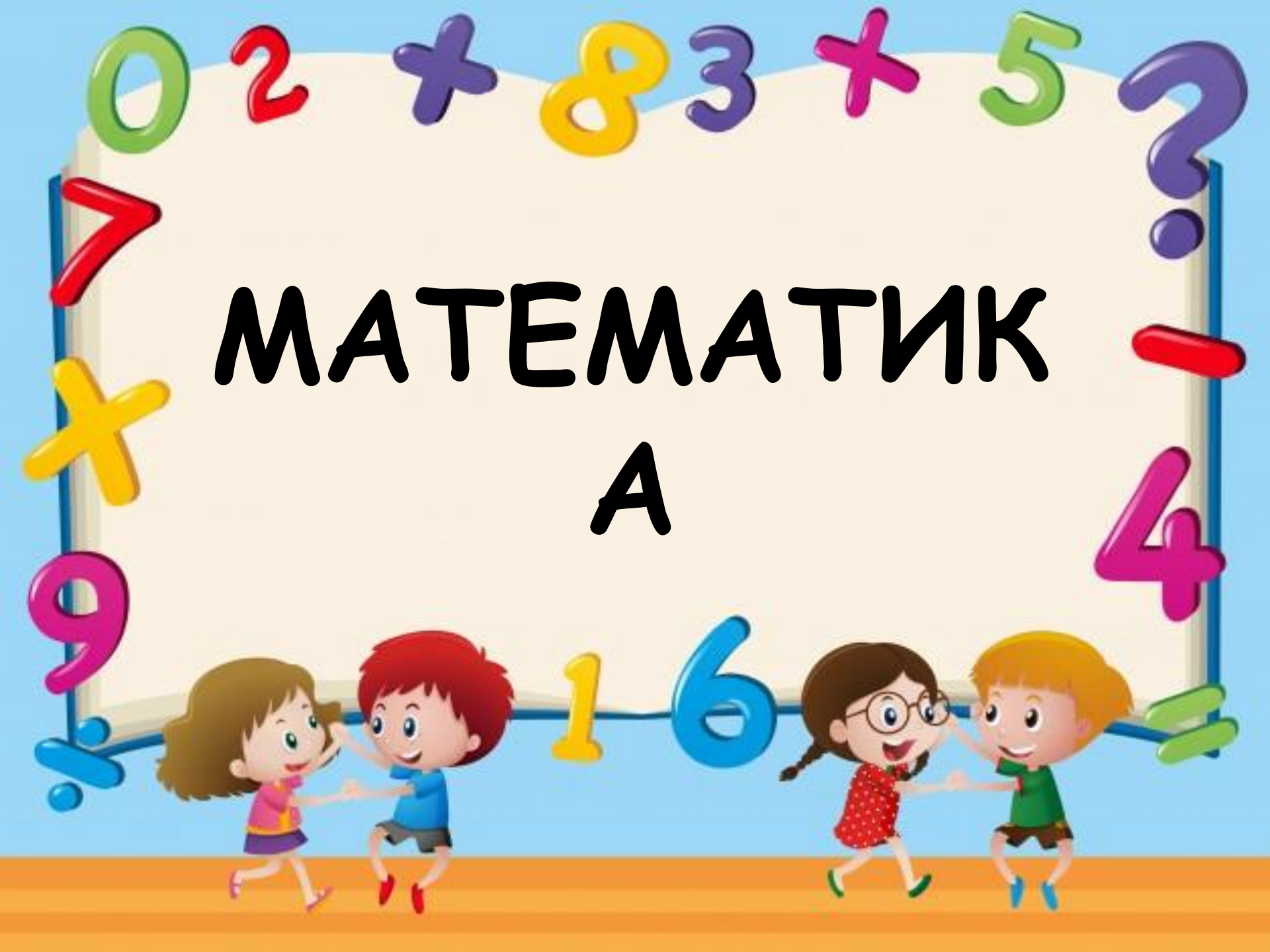

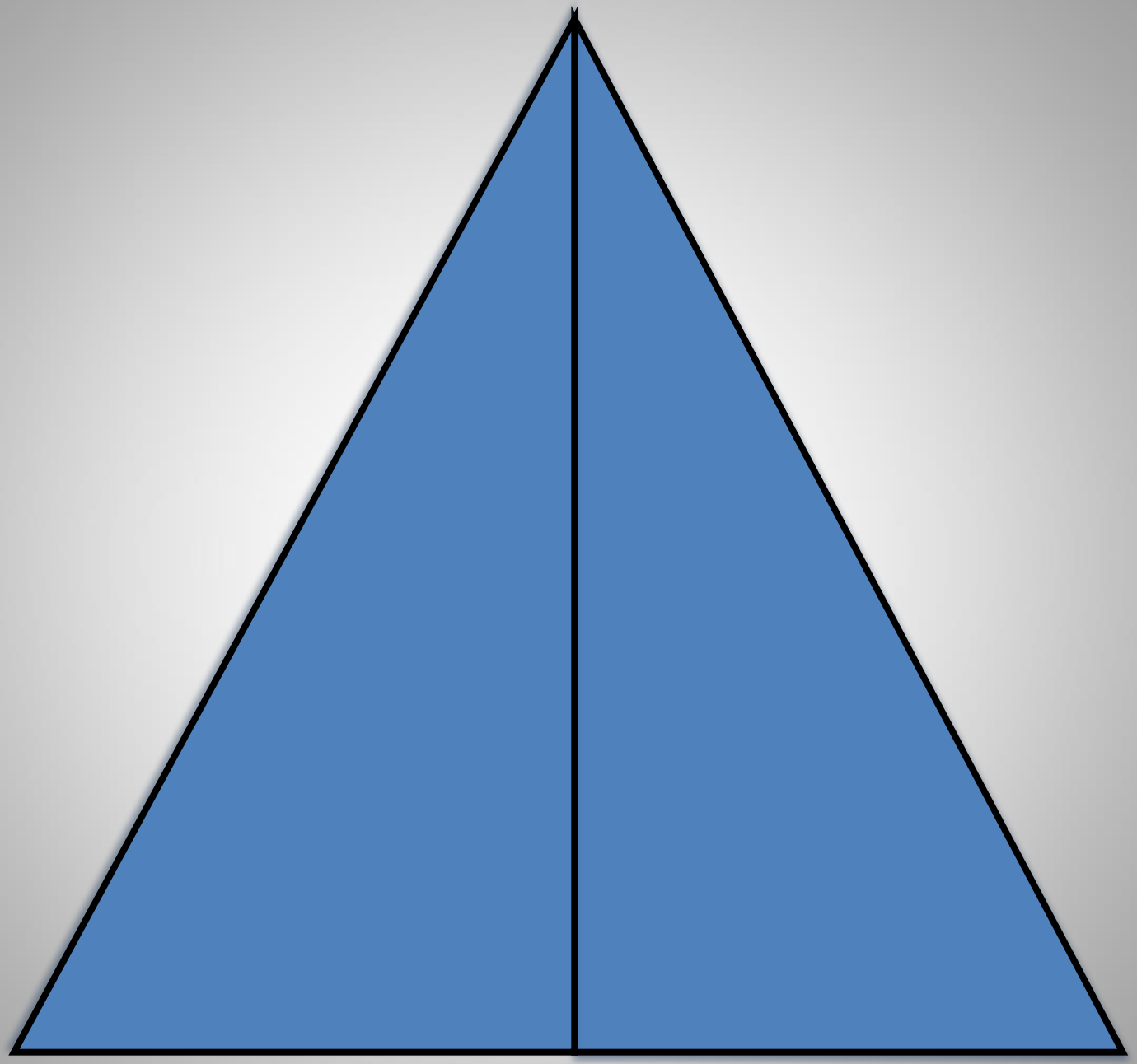

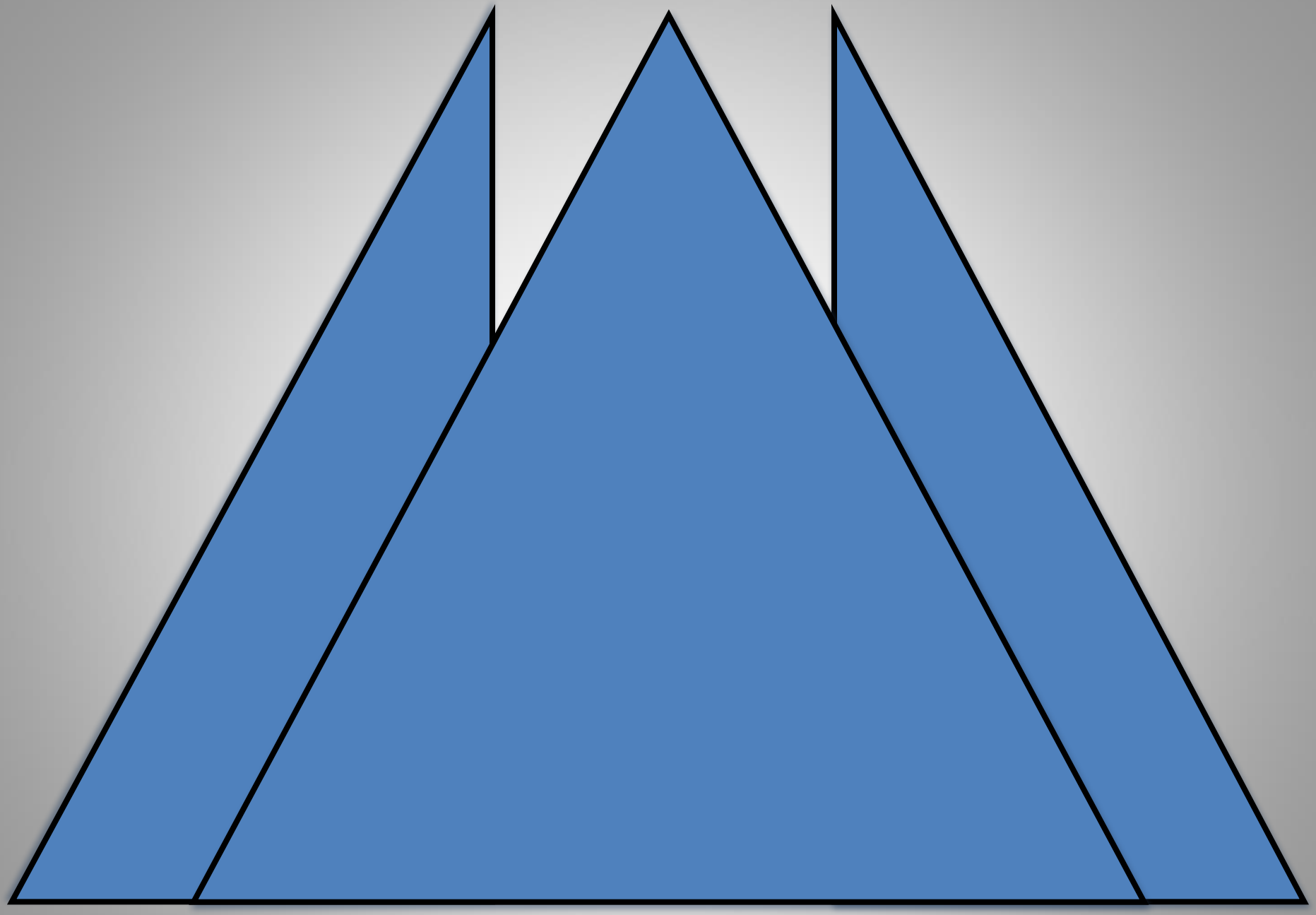

Устный счет

Игра «Весёлый мяч»

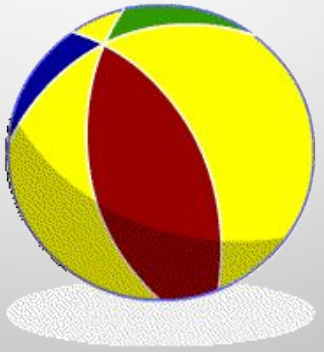

Работа над задачами

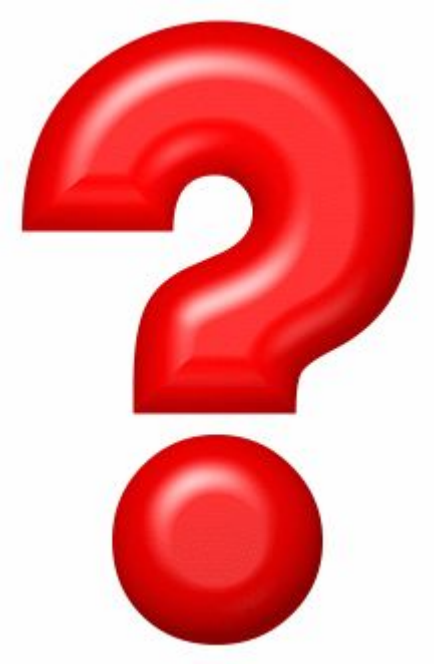

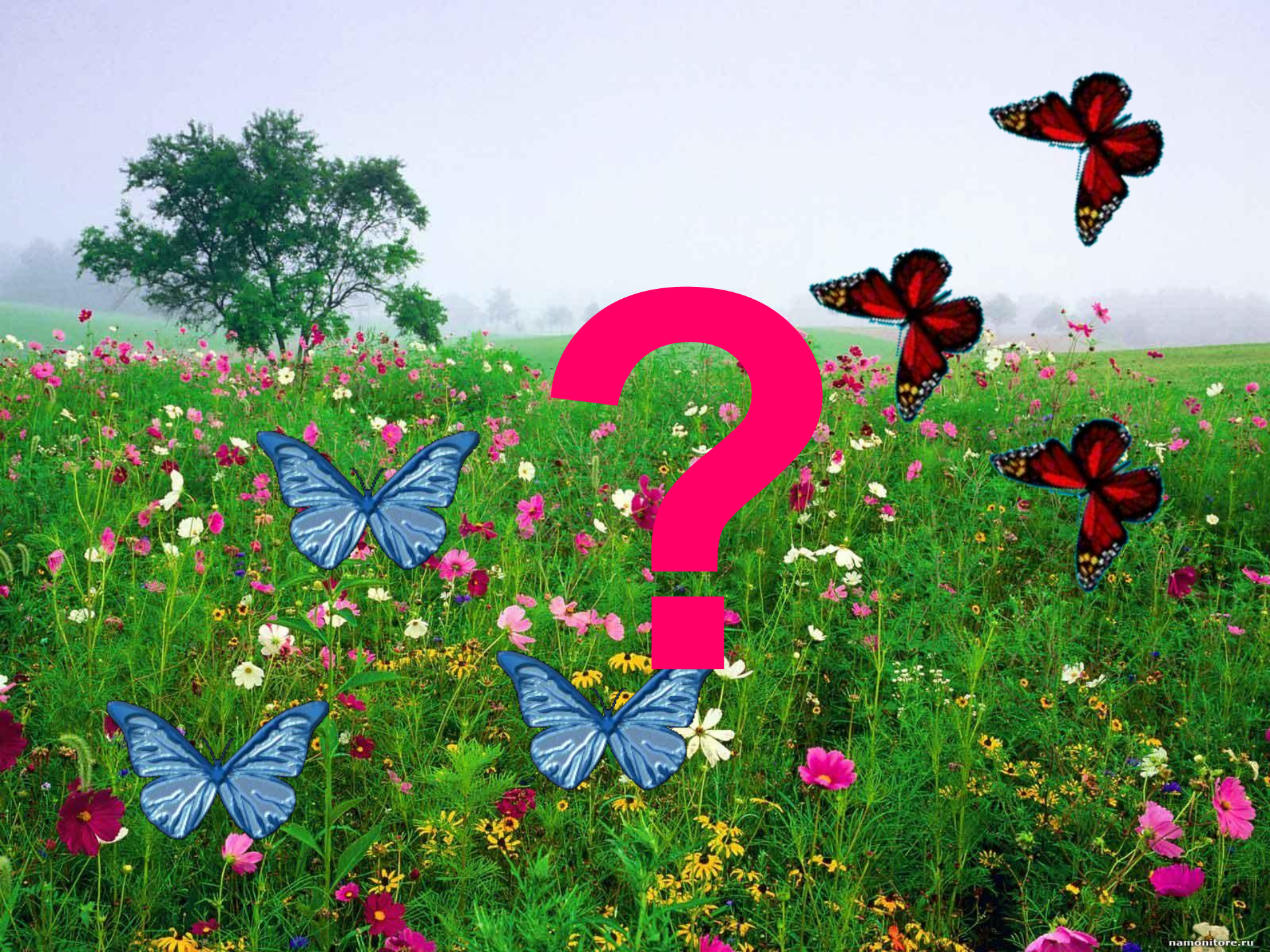
namonitore.ru

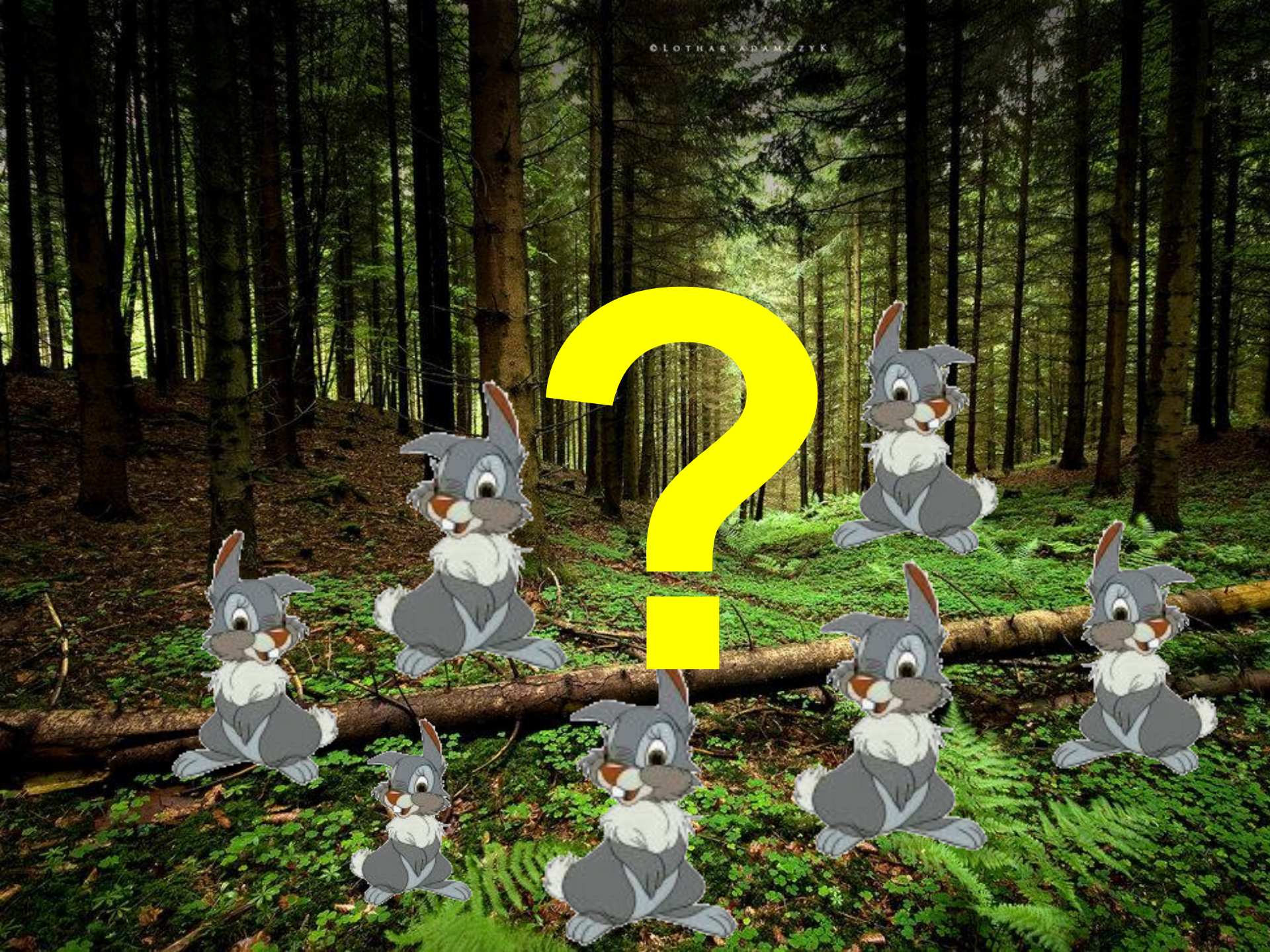

$$3+3=6$$

©LOTHAR ADAMCZYK

$$7 - 3 = 4$$

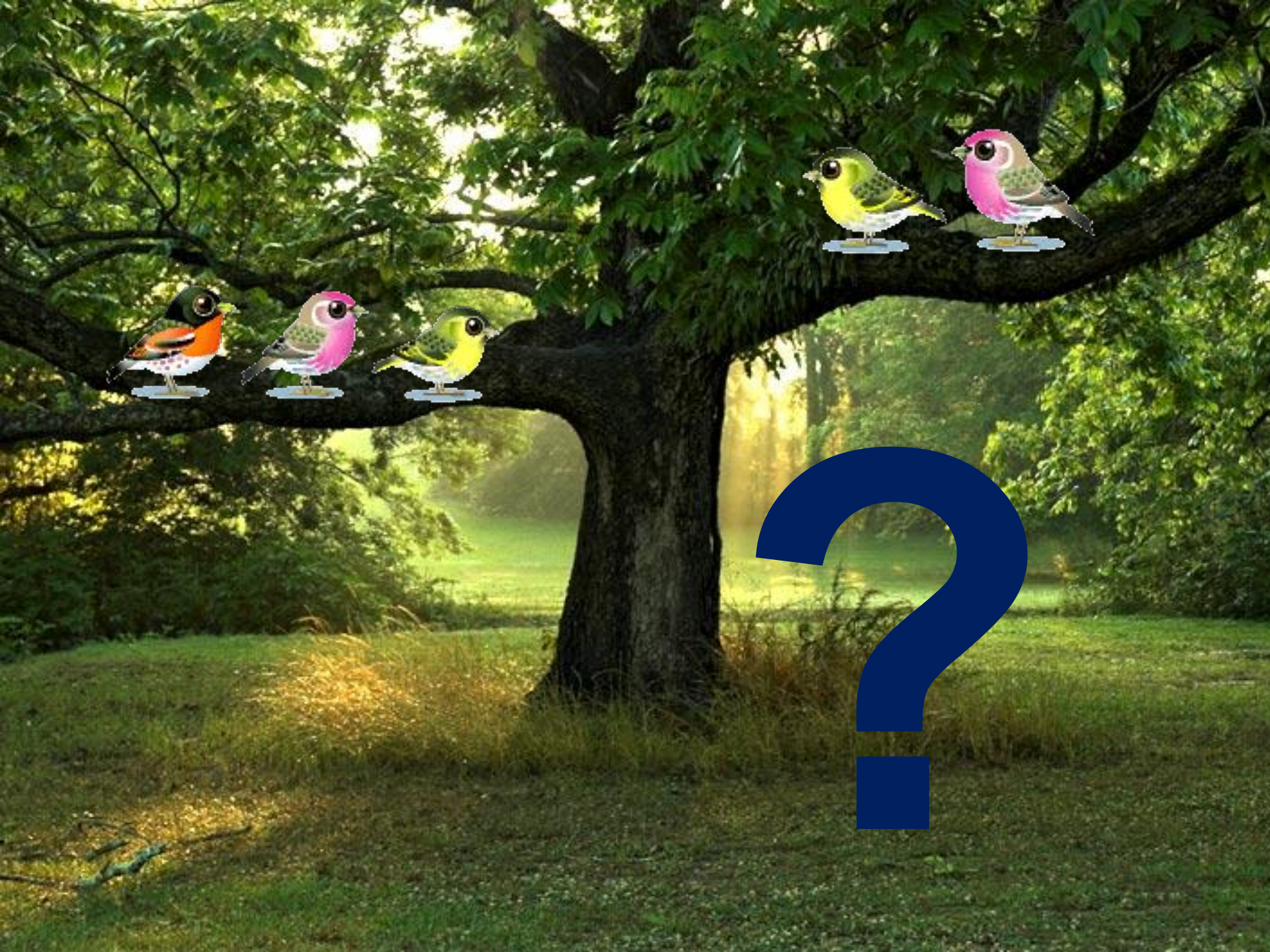

$$2+3=5$$

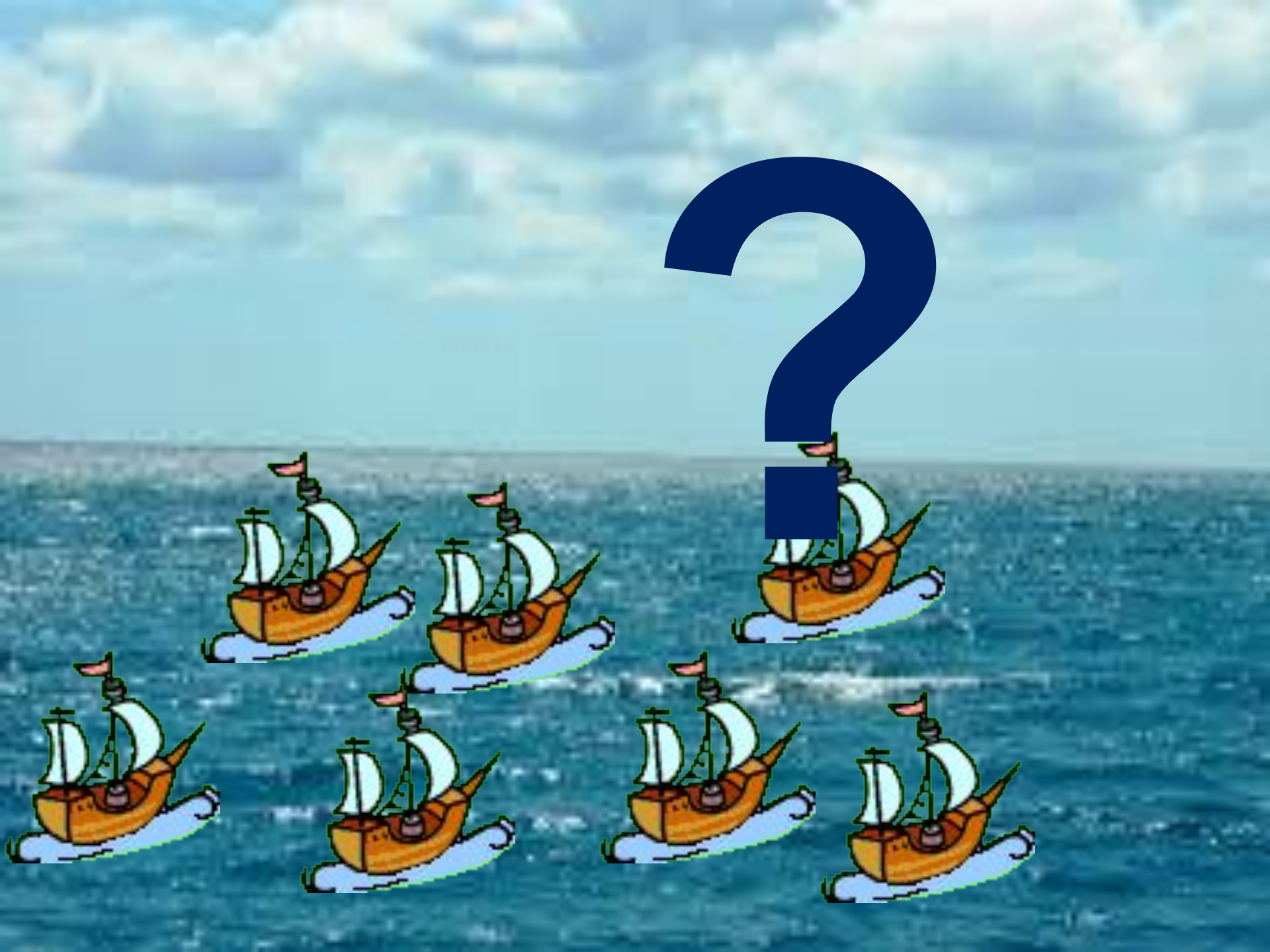

$$7 - 3 = 4$$

ФИЗКУЛЬТМИНУТКА

Измерь и сравни дорожки

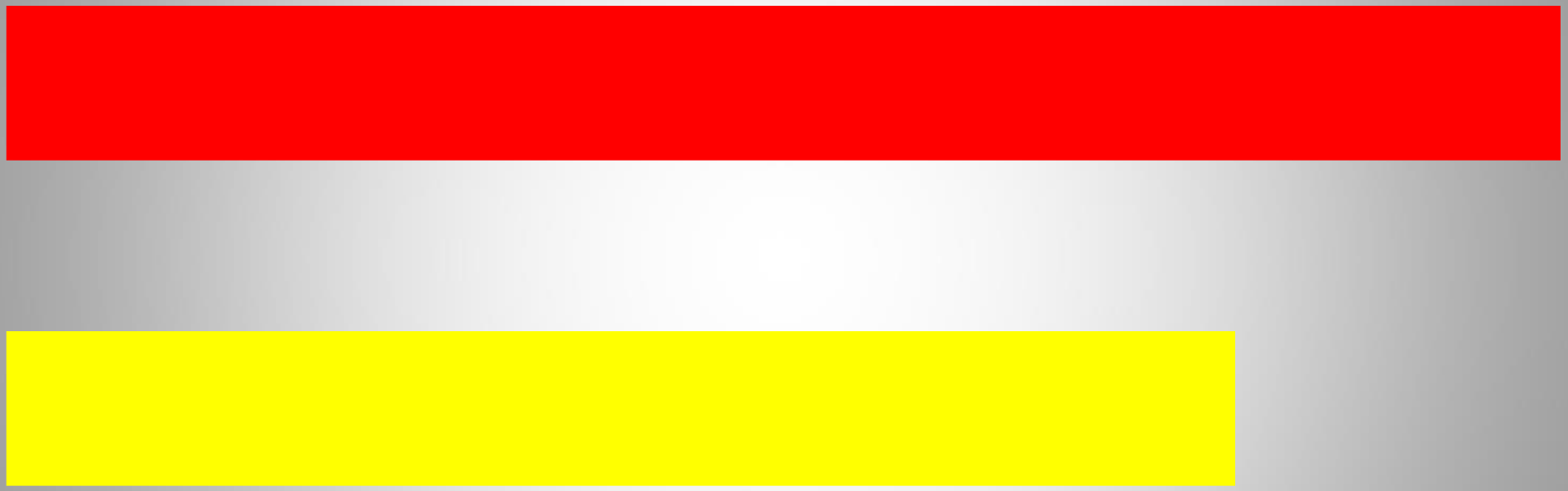

Работа с карточками

Увеличь на два:

1	2	3	4	5	6	7	8

Уменьши на два:

2	3	4	5	6	7	8	9	10

Реши примеры:

1 + 2 = □ 4 + 2 = □ 7 + 2 = □

2 + 2 = □ 5 + 2 = □ 8 + 2 = □

3 + 2 = □ 6 + 2 = □

Заполни цепочку:

1 —+2→ ○ —+2→ ○ —+2→ ○ —+2→ ○ —+2→ ○

Сравни числа, поставь нужные знаки (>, <, =)

5 □ 5	7 □ 10	9 □ 5
6 □ 7	4 □ 1	9 □ 9
8 □ 10	2 □ 2	2 □ 1
6 □ 6	4 □ 8	3 □ 9
9 □ 5	4 □ 9	8 □ 6
3 □ 2	10 □ 5	3 □ 3

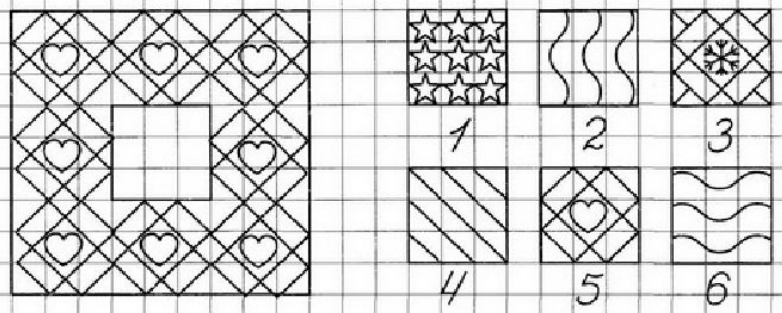

Напиши номер заплатки, которая подходит к коврику.

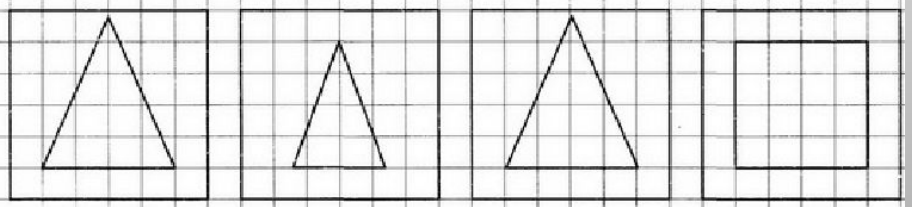

Какая фигура лишняя? Почему?

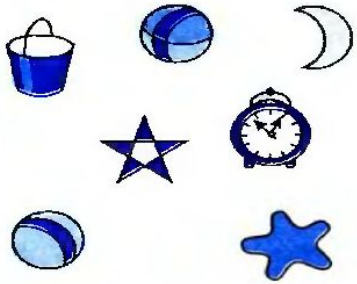

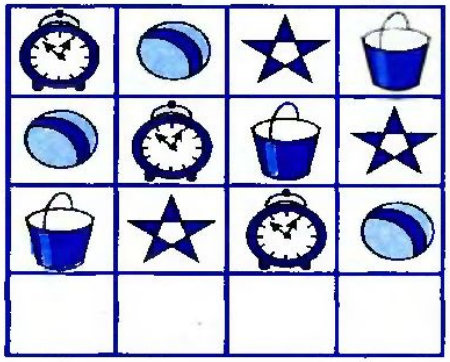

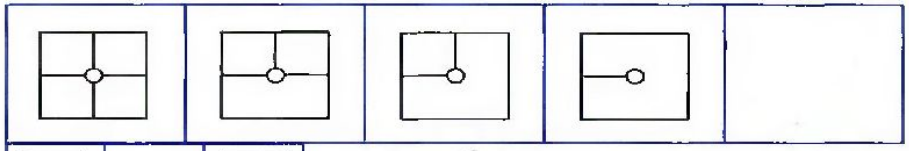

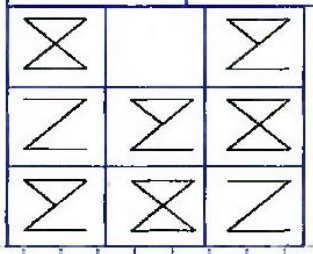

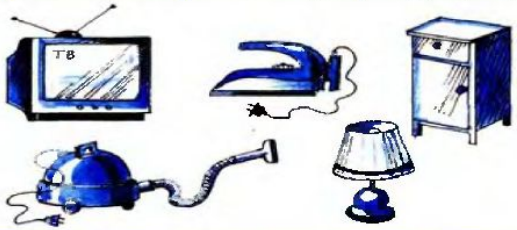

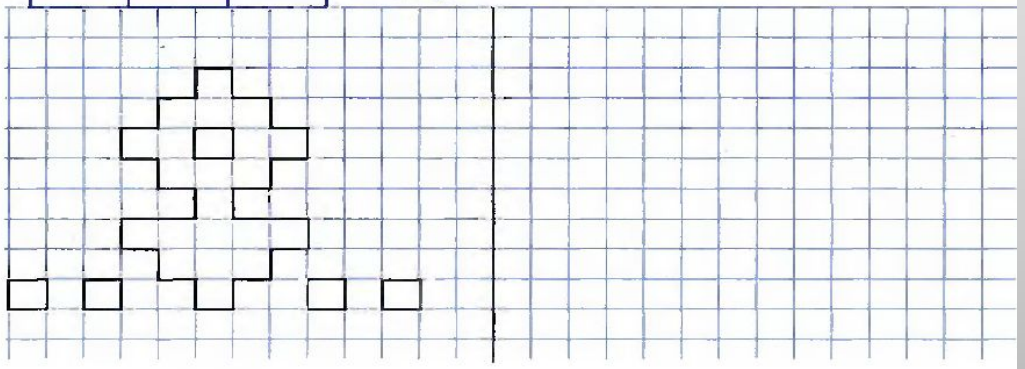

Какие предметы нужно поставить в нижний ряд?

Рефлексия и подведение итогов

СПАСИБО!