Карта-задание «ДОРОЖНАЯ РАЗМЕТКА»

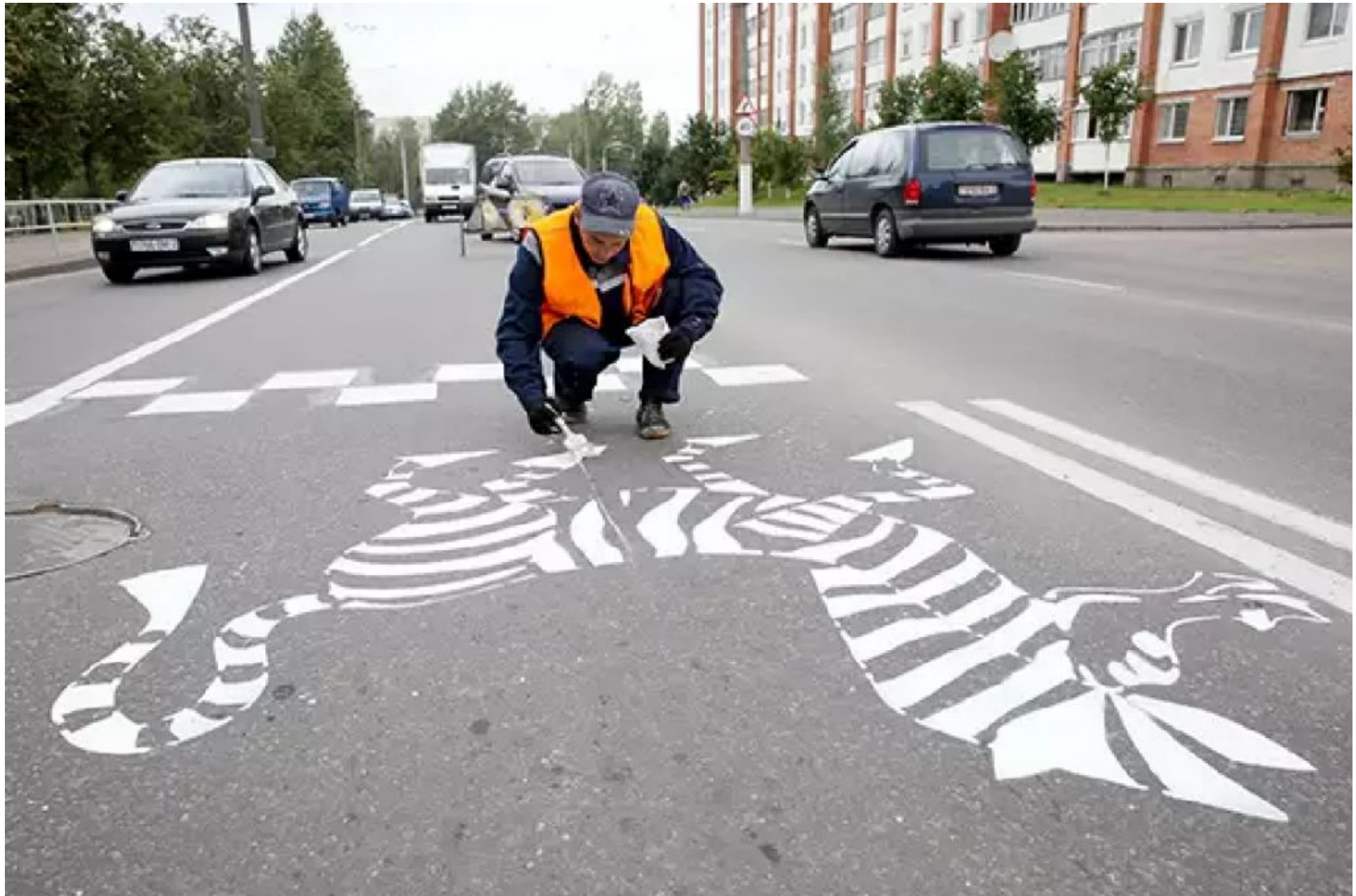

Дорожная разметка

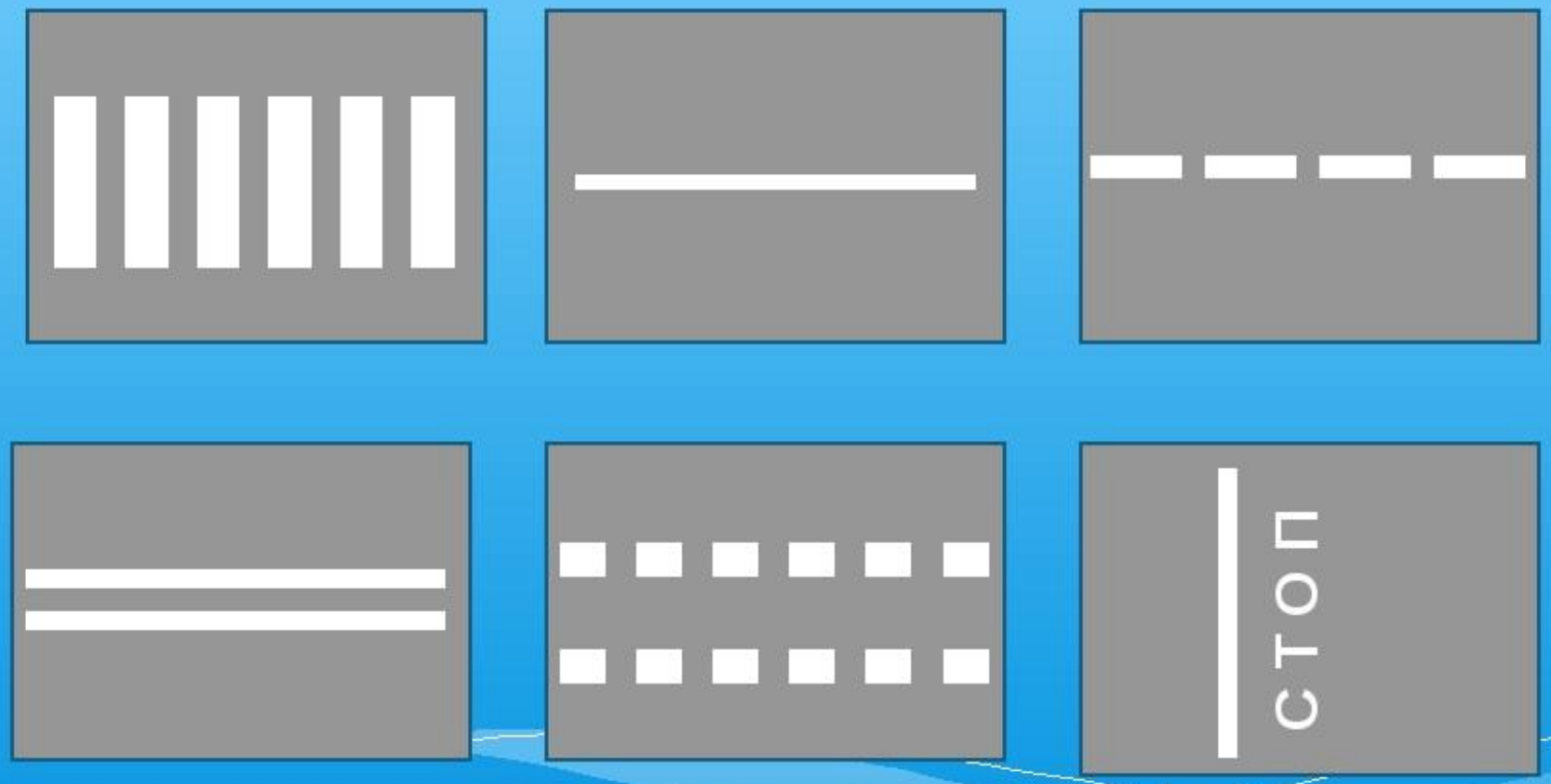

Повтори дорожную разметку

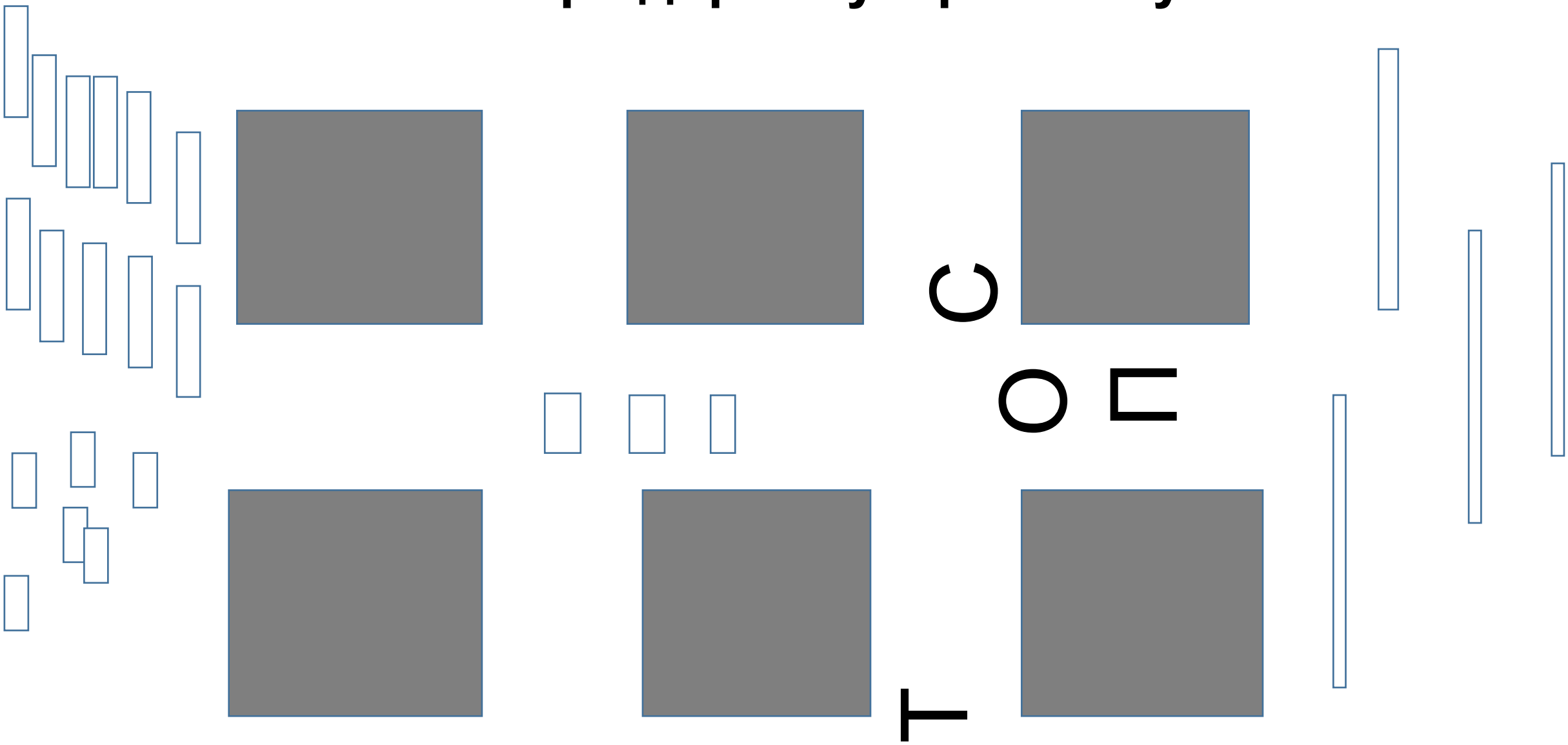

Объясните передвижения пешеходов, используя знания о видах дорожной разметки.

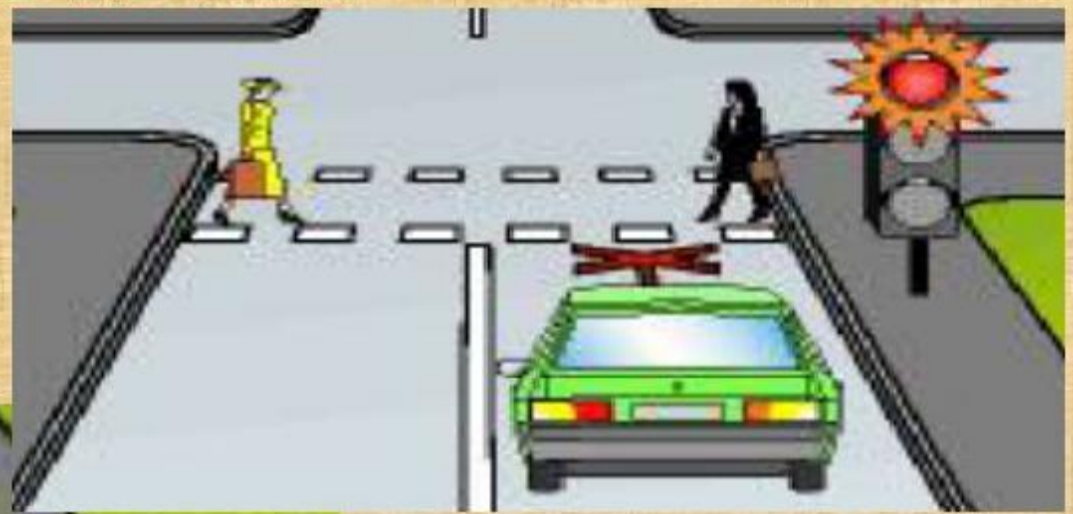

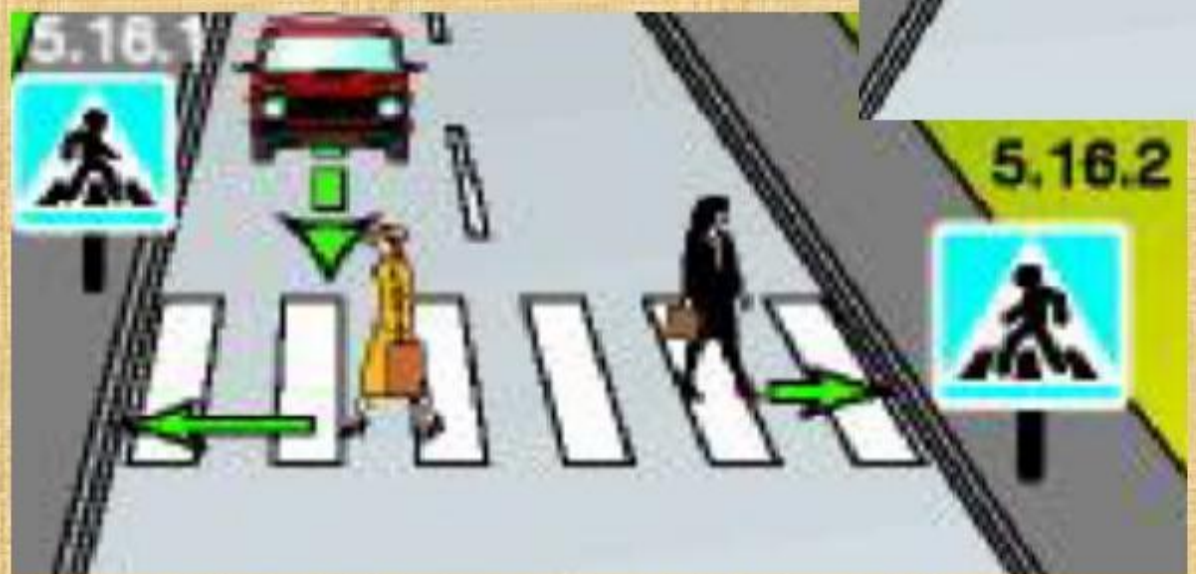

Зелёный «30».

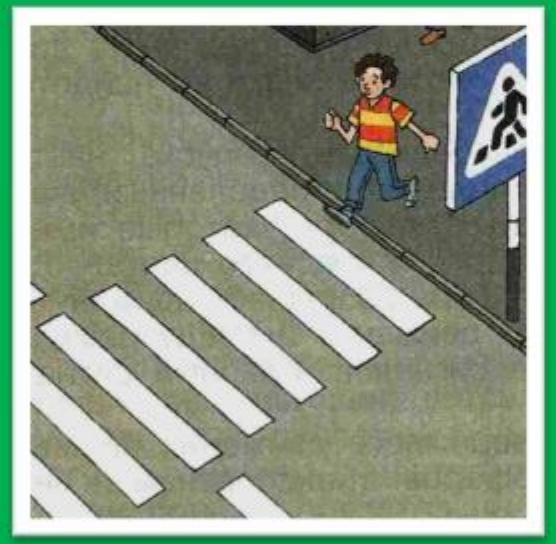

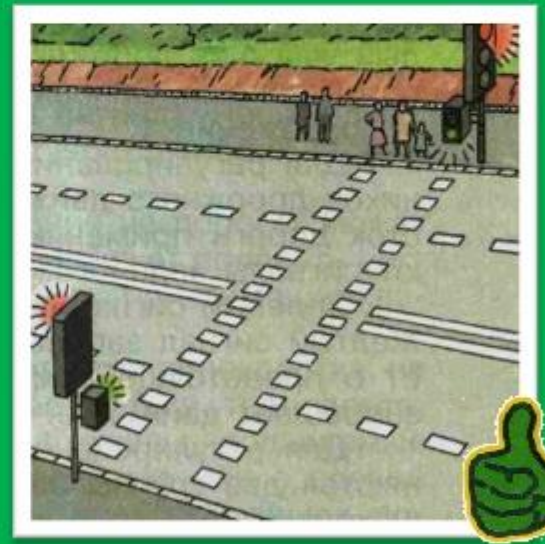

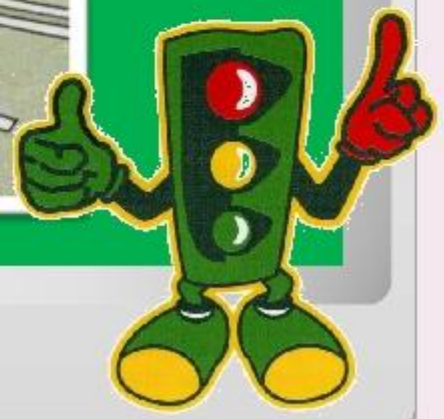

Как называется дорожная разметка, изображенная на слайде:

Разметка на дороге. Определите виды разметок.

А

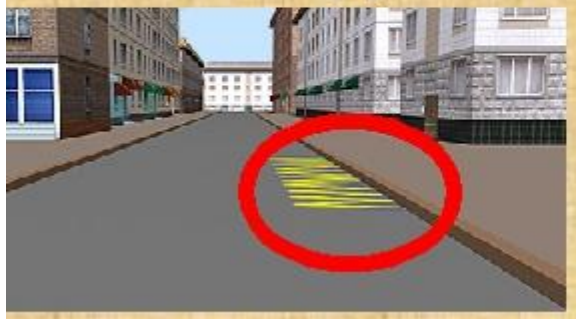

Б

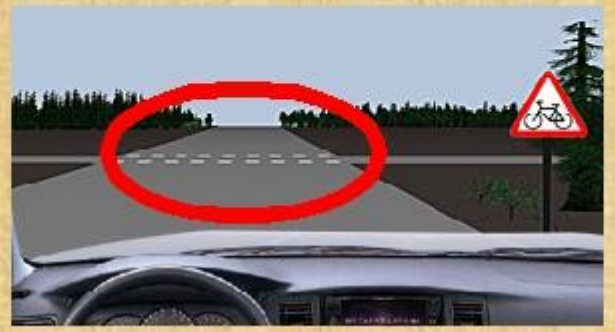

В

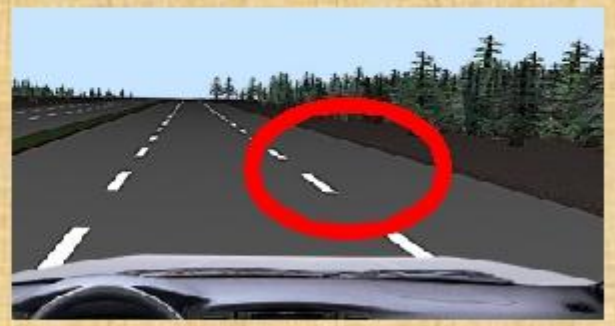

Г

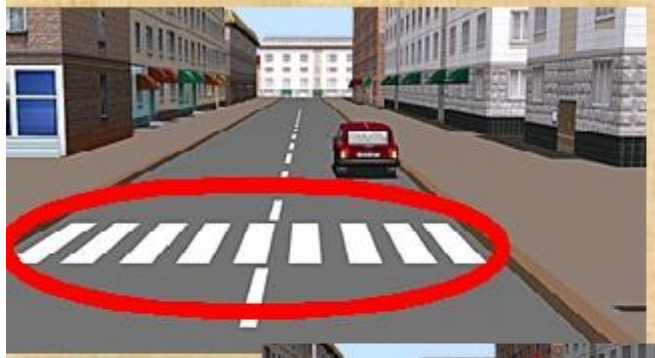

Д

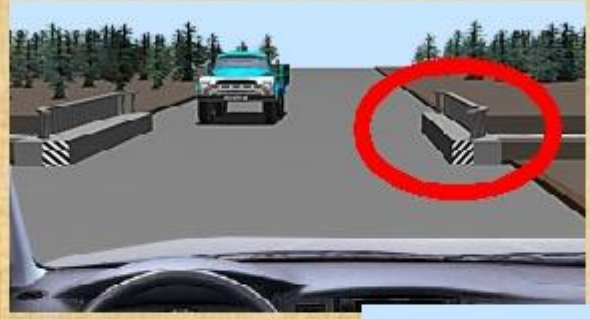

Е

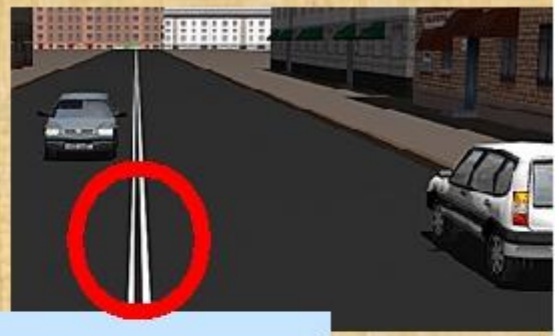

Ж

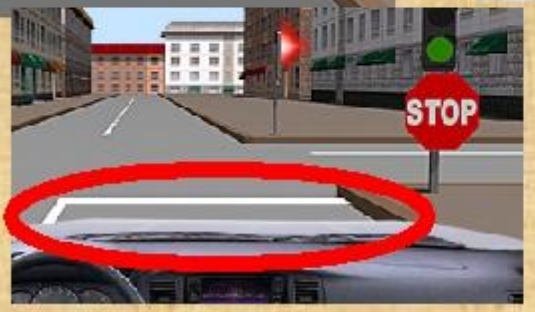

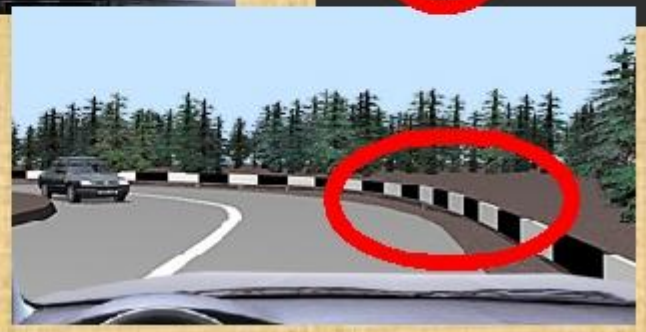

З

Объясните передвижения пешеходов, используя знания о видах дорожной разметки.

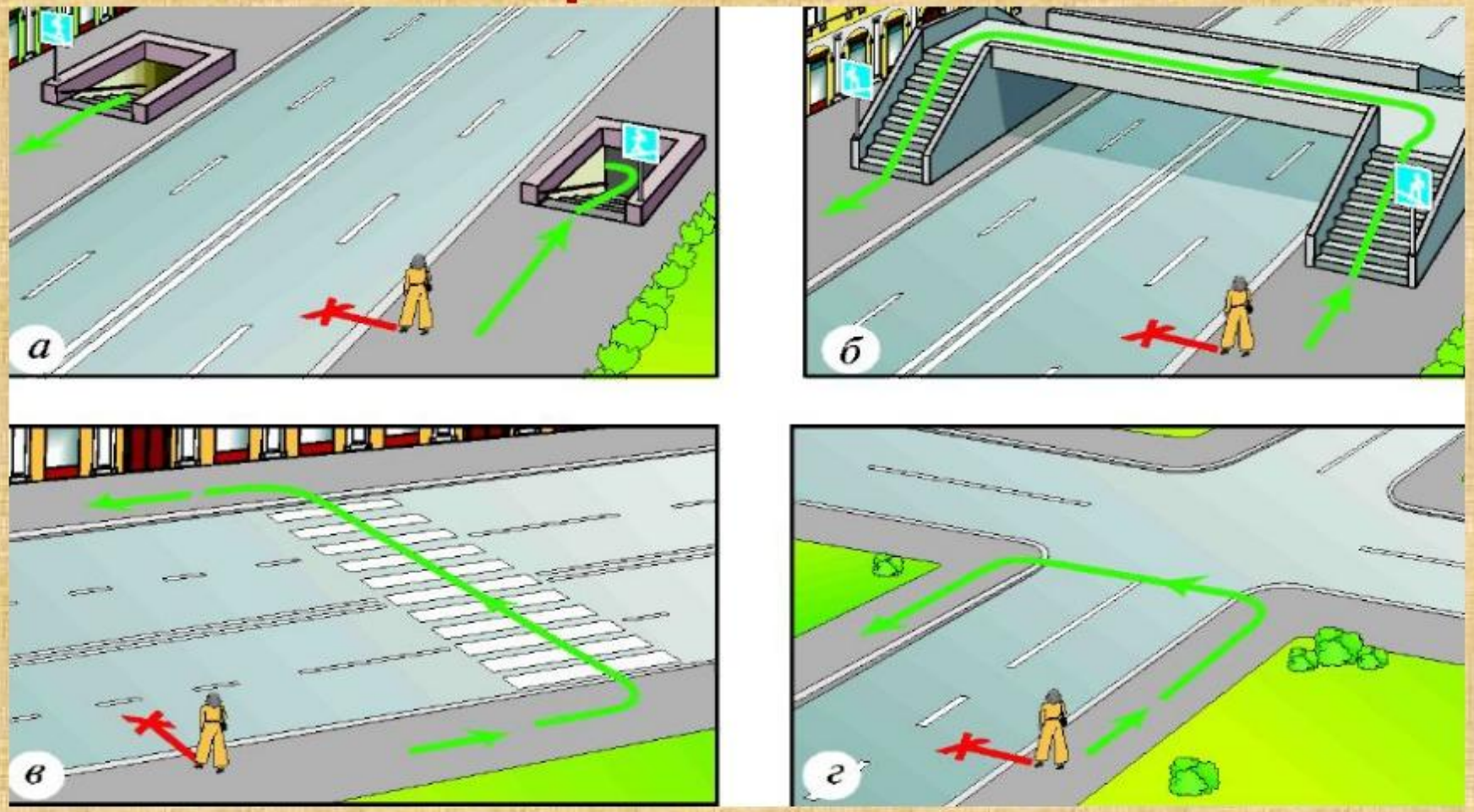