Организм человека

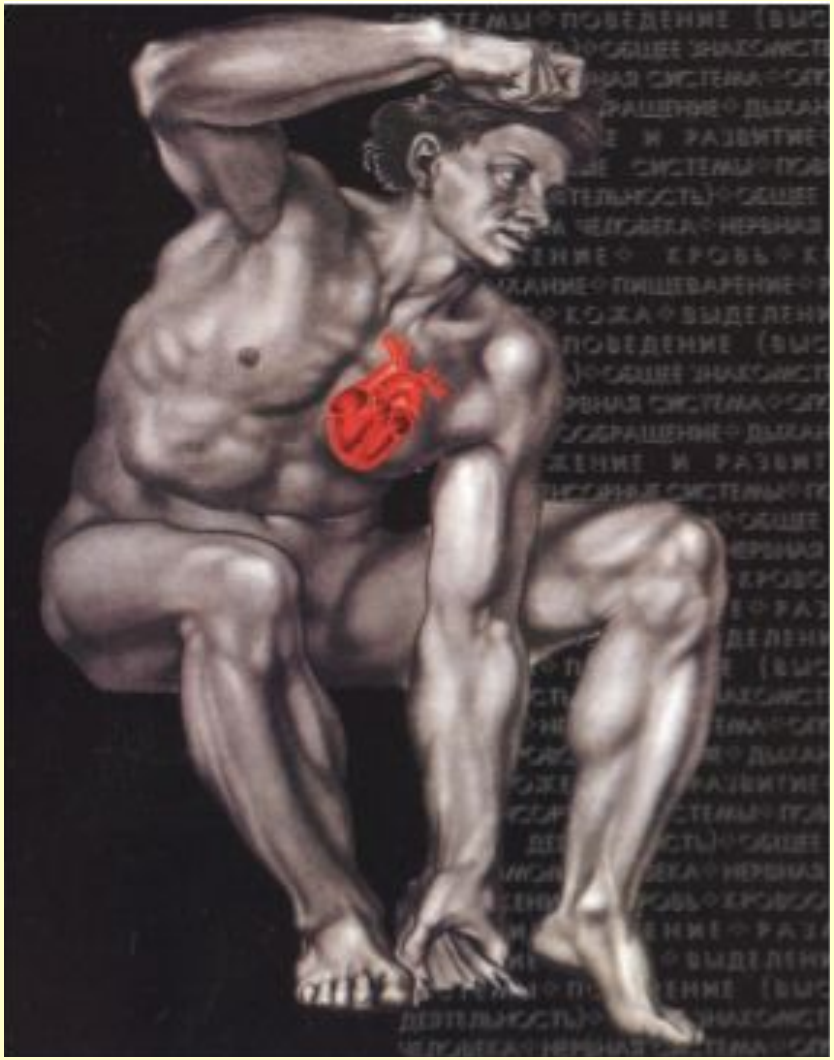

Окружающий мир
Человек и природа
4 класс

«Здоровье растеряешь – ничем не наверстаешь»

1. Определение системы.
2. Органы системы.
3. Работа органов.
4. Как сохранить здоровье.

Распредели названия органов в систему

Выделительная система

мочевой пузырь

трахея

гортань

носовая полость

сердце

бронхи

мочеточники

лёгкие

почки

Дыхательная система

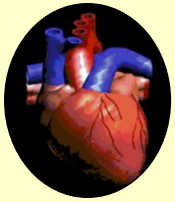

Что лишнее?

Выделительная система

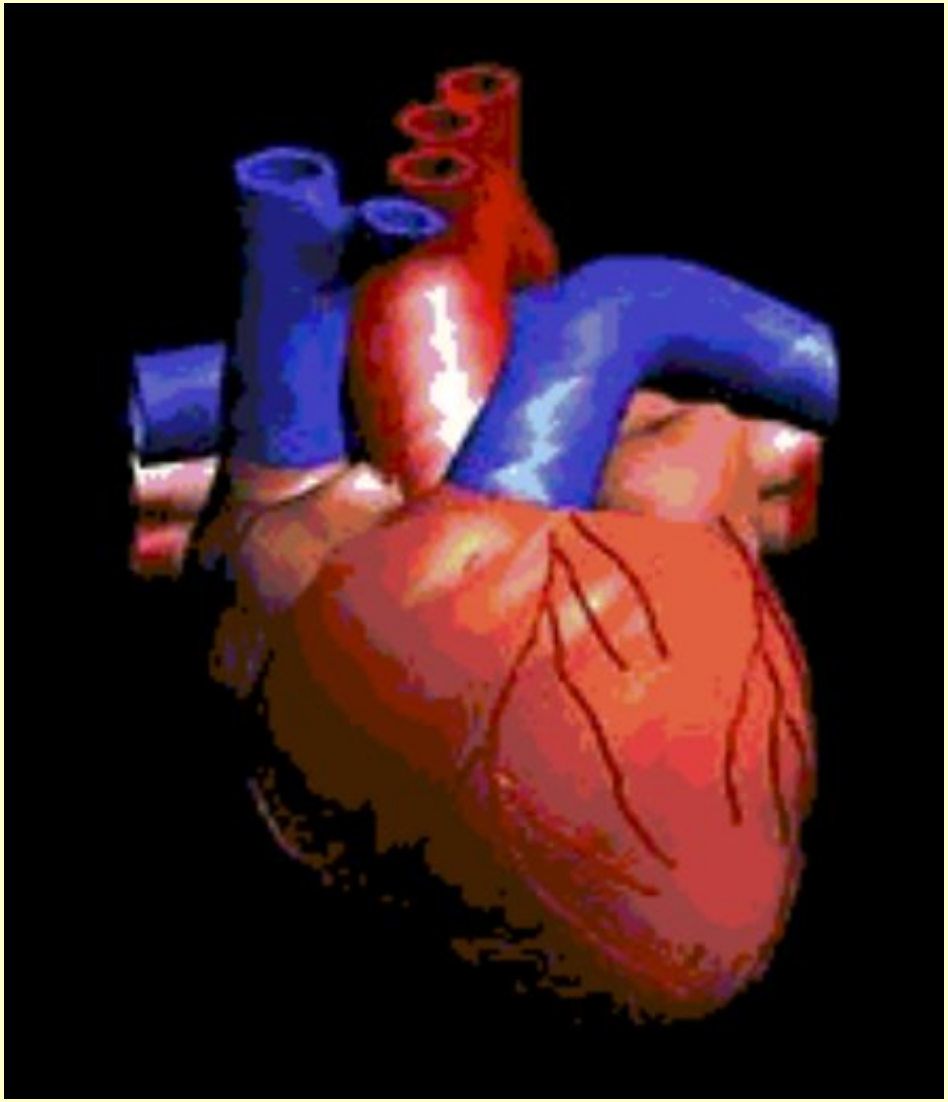

мочевой пузырь

мочеточники

почки

сердце

носовая полость

гортань

лёгкие

трахея

бронхи

Дыхательная система

сердце

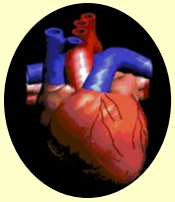

Кровь

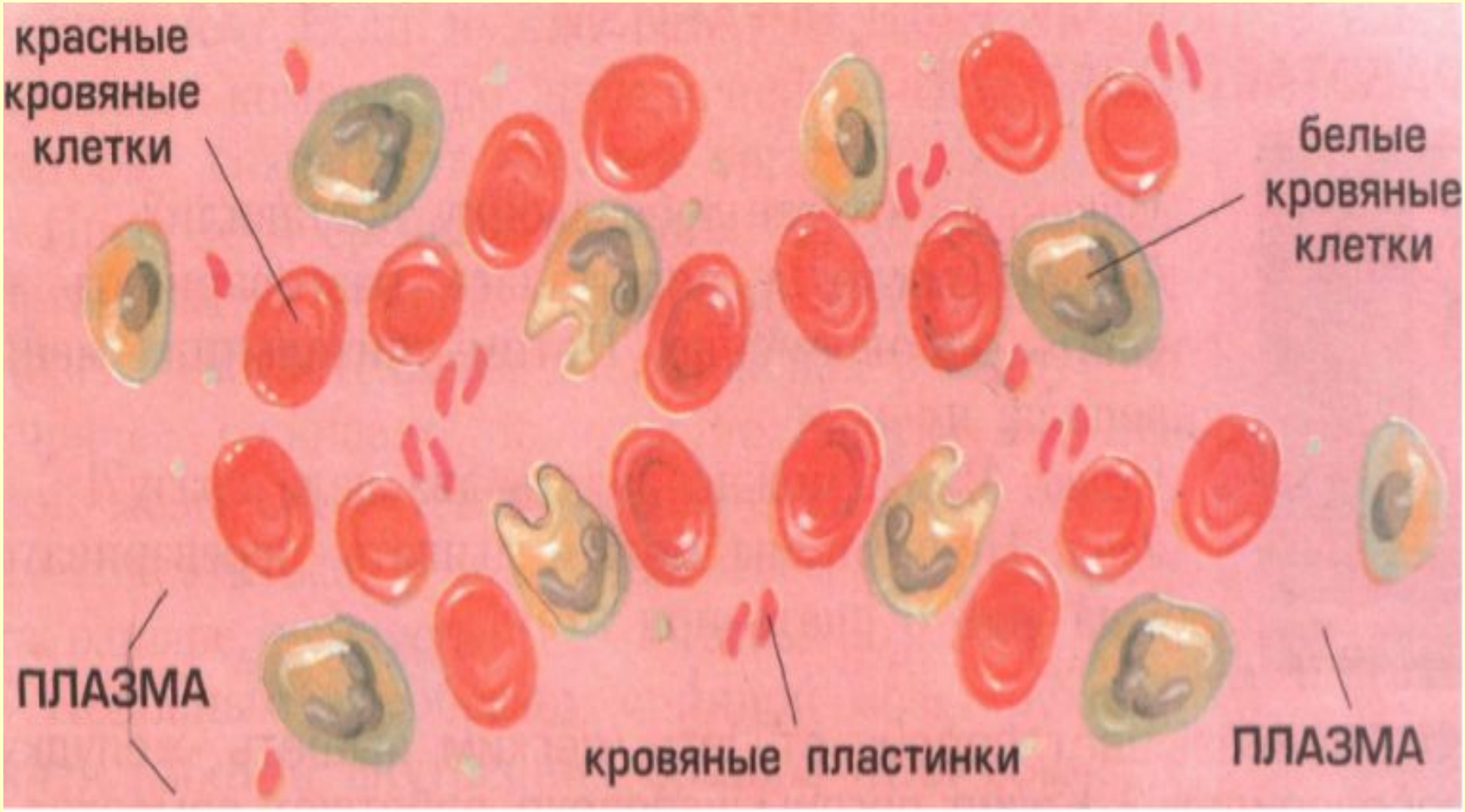
красные кровяные клетки
белые кровяные клетки
ПЛАЗМА
кровяные пластинки
ПЛАЗМА

Какие из перечисленных веществ кровь несёт в клетки тела, а какие обратно?

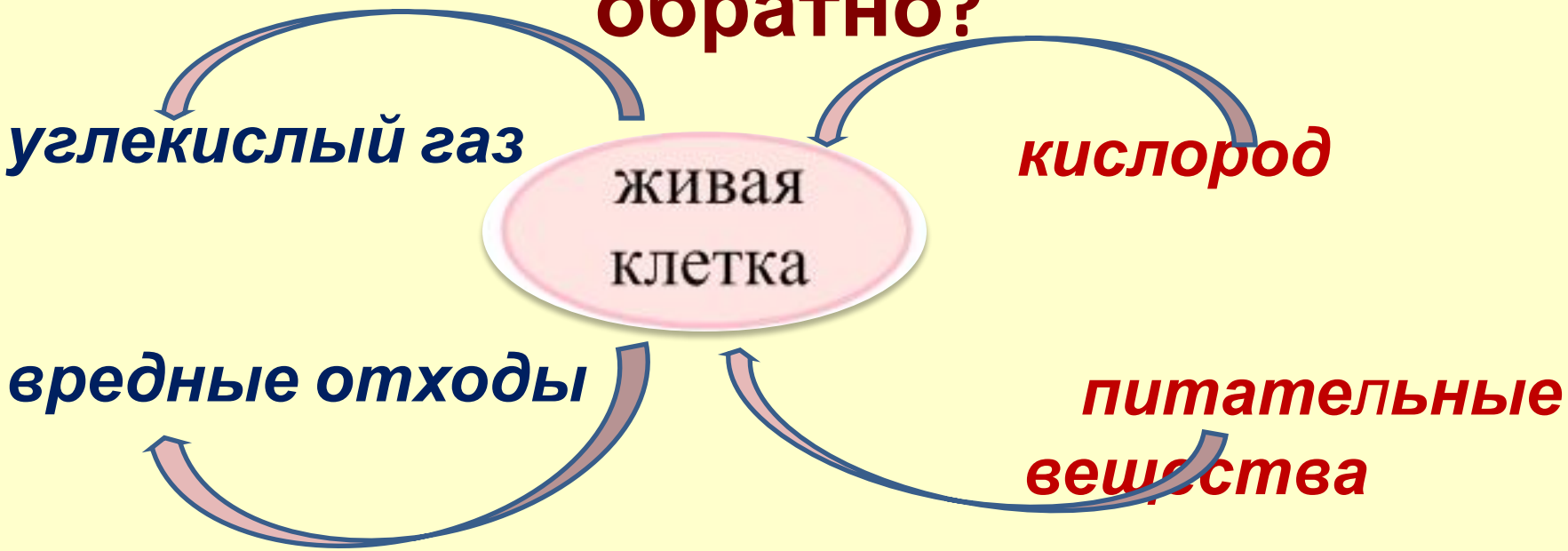

Какие из перечисленных веществ кровь несёт в клетки тела, а какие обратно?

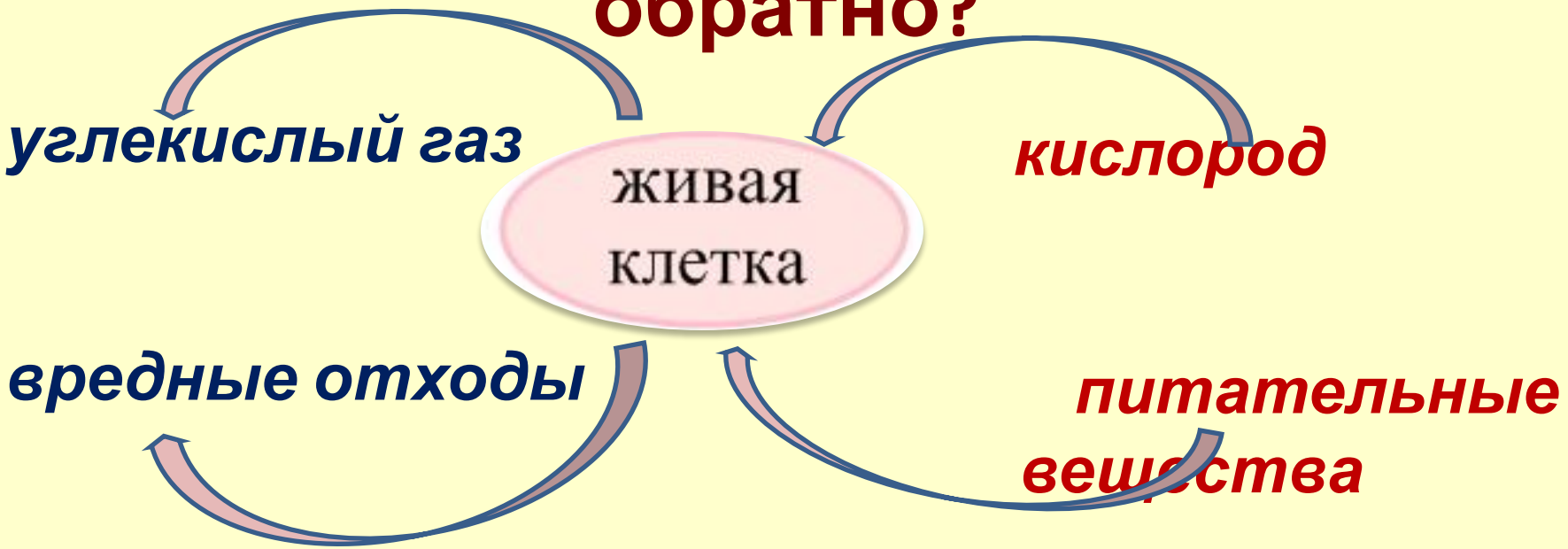

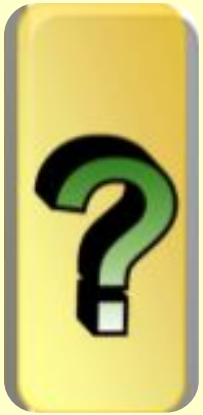

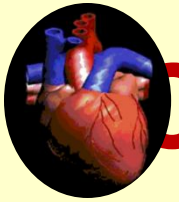

По каким *сосудам* к живым клеткам вещества разносятся кровью и выносятся обратно:
по одним и тем же или по разным?

Система кровообращения

Кровь

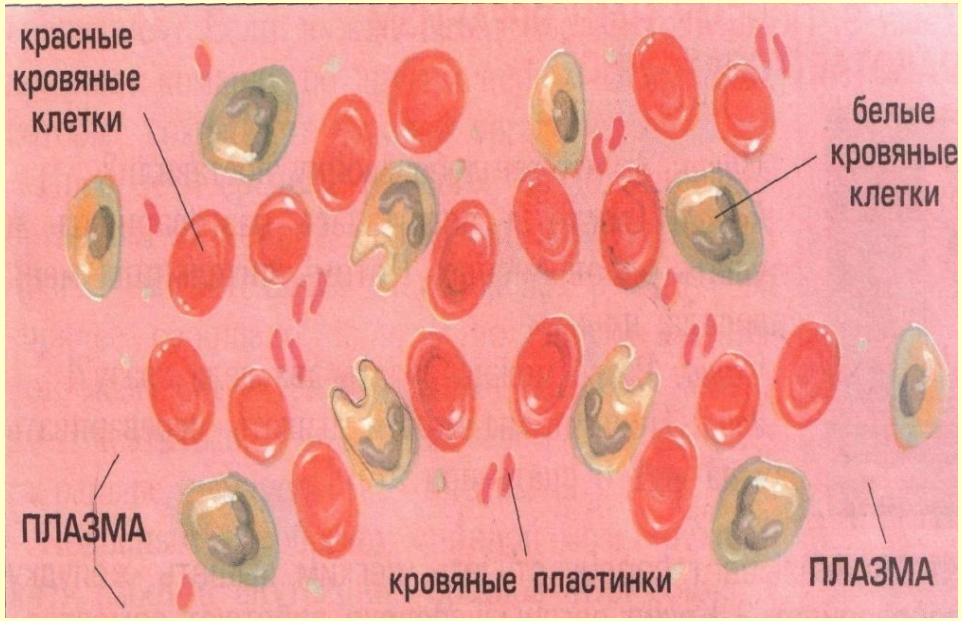

Сердце

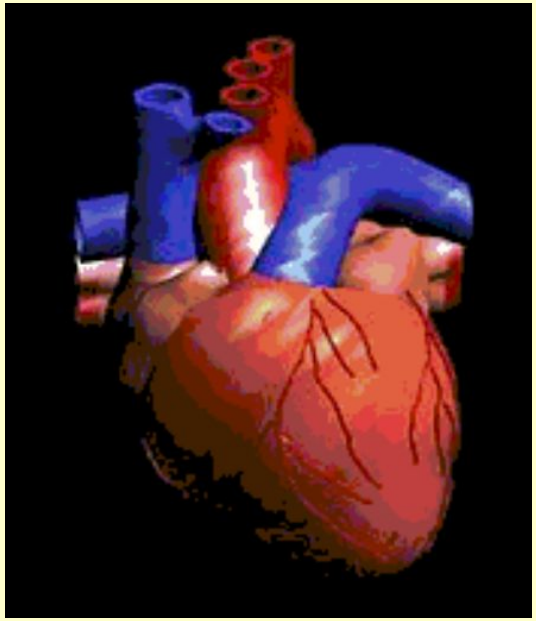

Сосуды

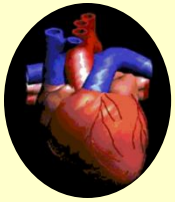

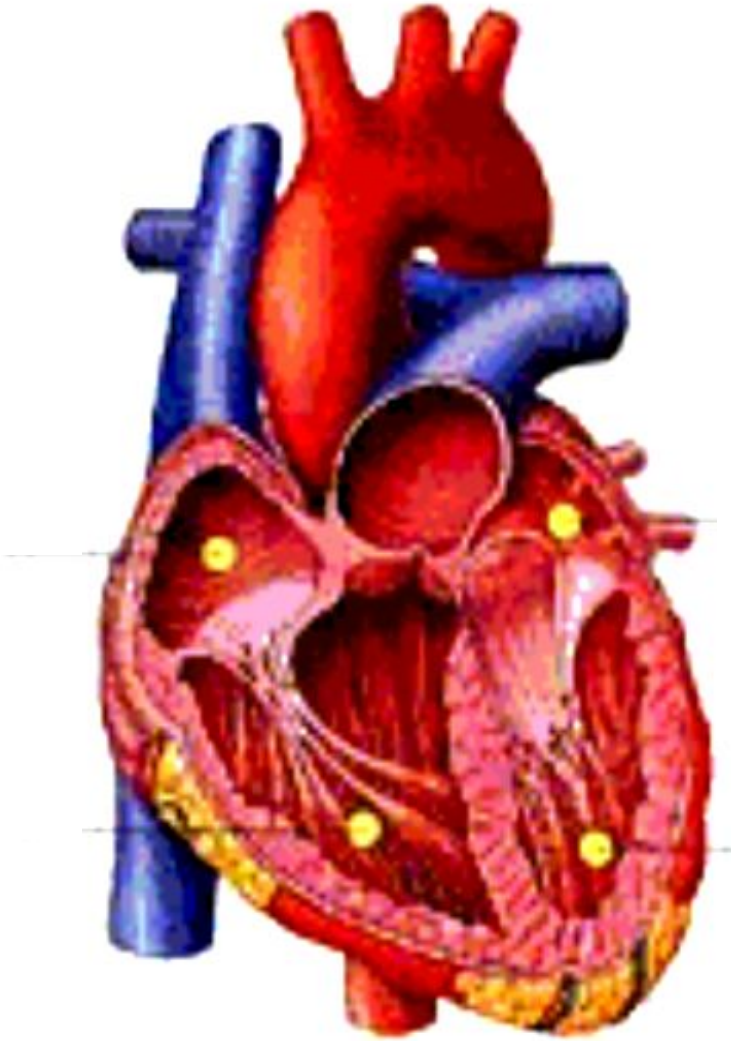

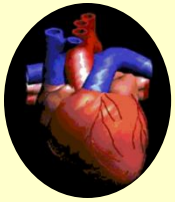

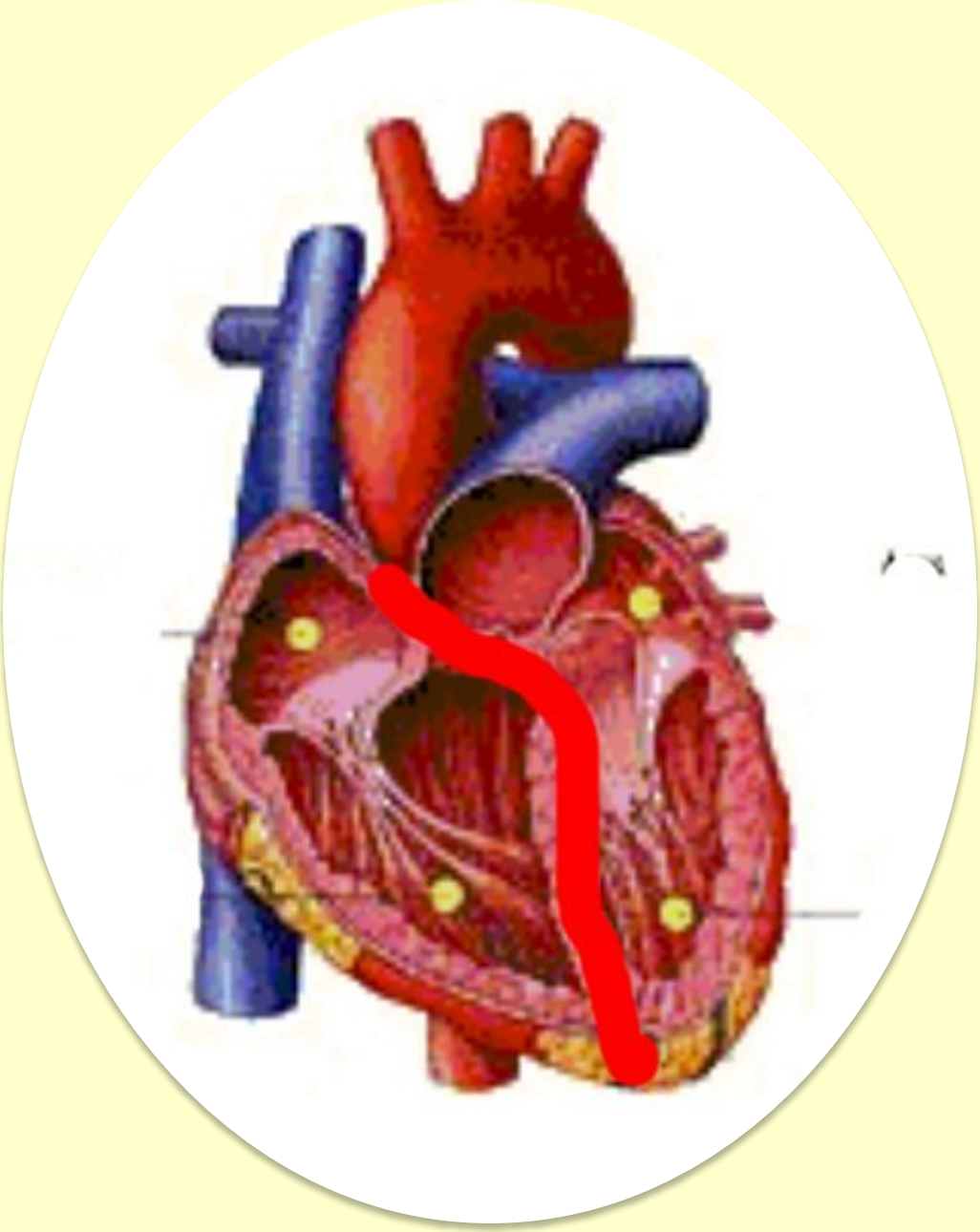

Исследования сердца

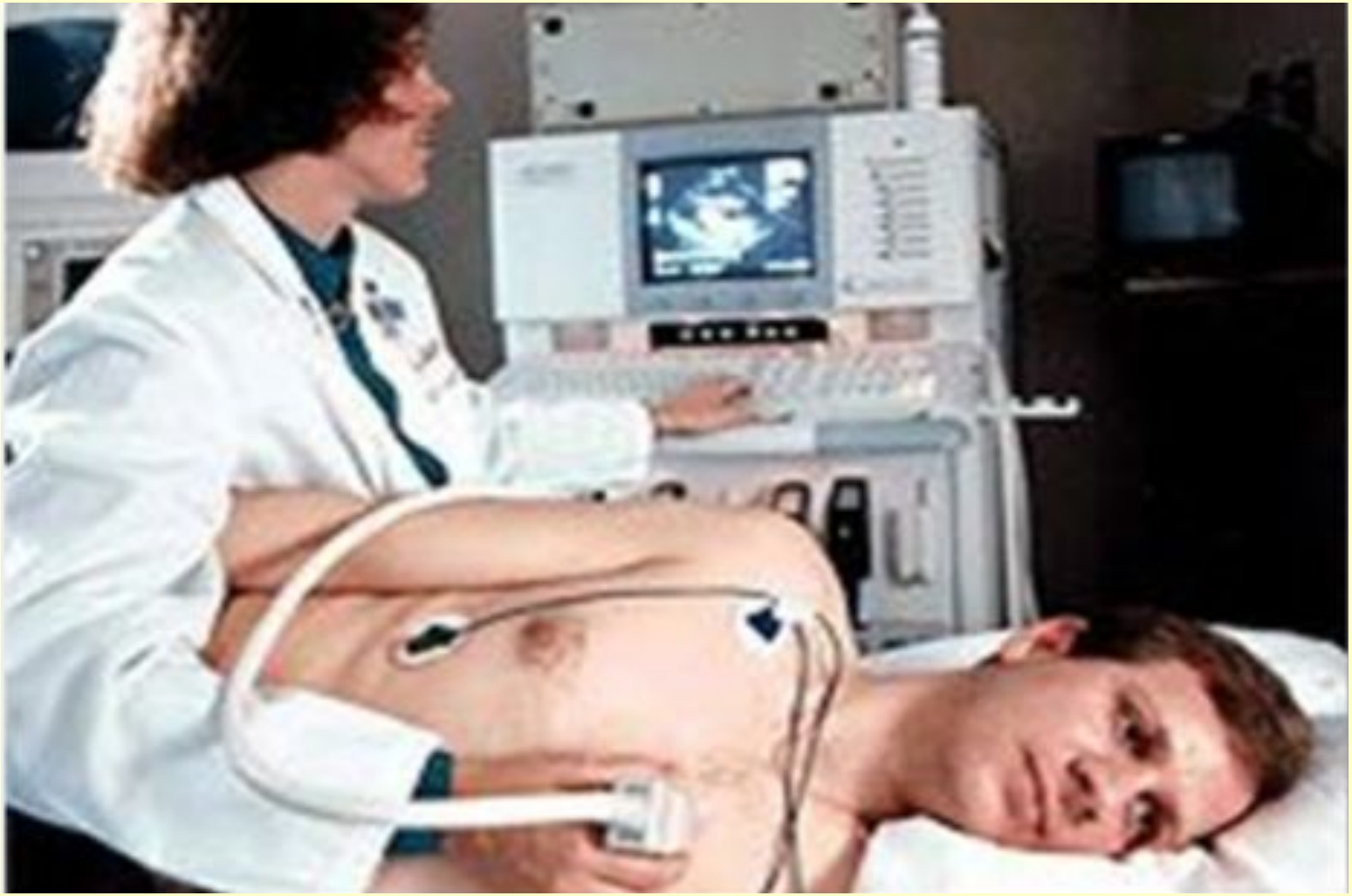

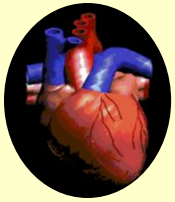

Исследование частоты биения сердца

Измерение ПУЛЬСА

в состоянии покоя

- У взрослого человека
  60-70 ударов в минуту
- У детей
  80-90 ударов в минуту

после физической нагрузки

- У взрослого человека
  80-90 ударов в минуту
- У детей
  90-100 ударов в минуту

Вывод: Когда ты бегаешь или плаваешь, сердце бьется в ускоренном темпе.

Видеосюжет «Сердце и сосуды»

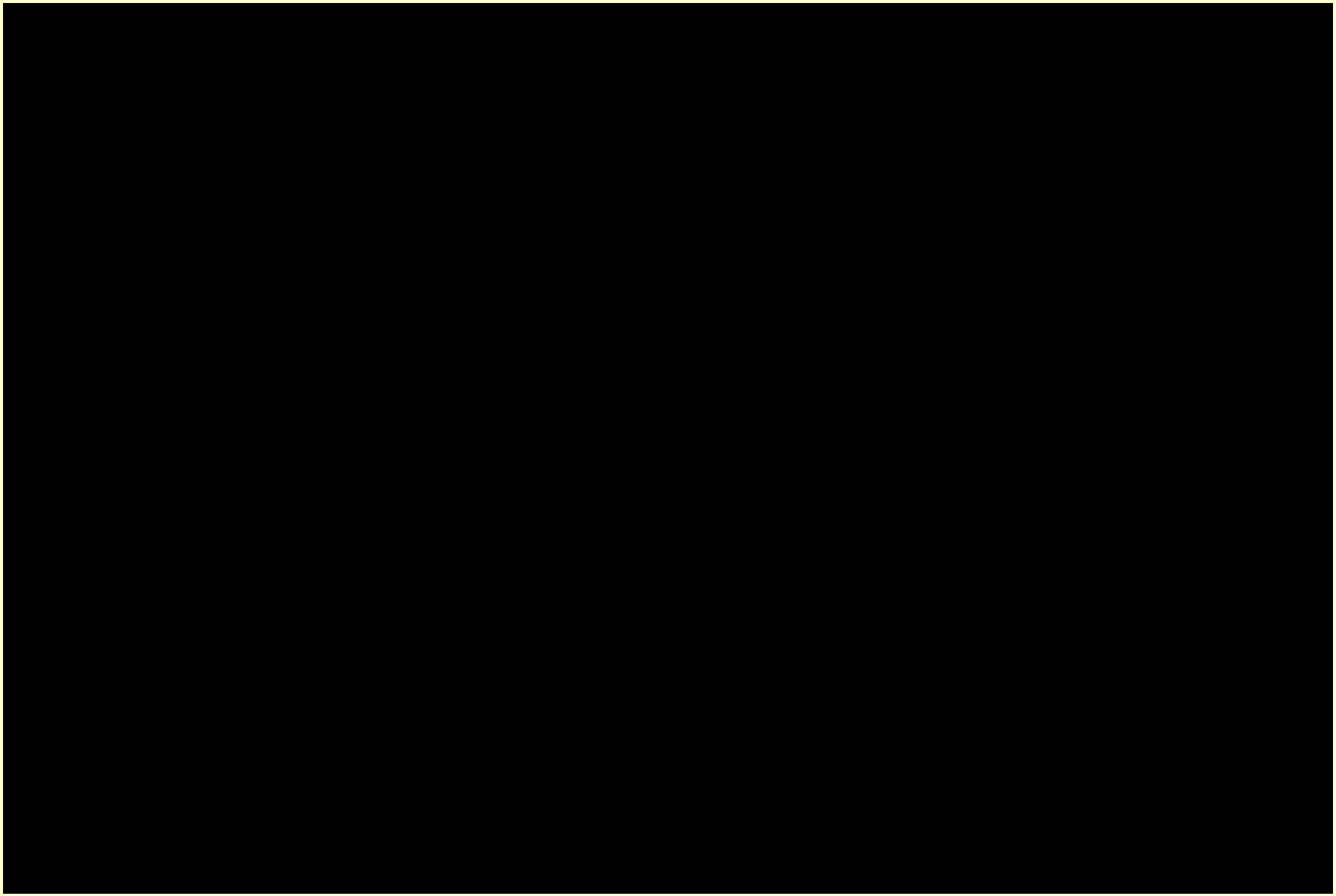

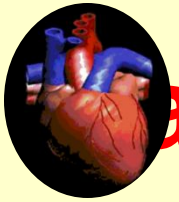

артерии-капилляры-вены

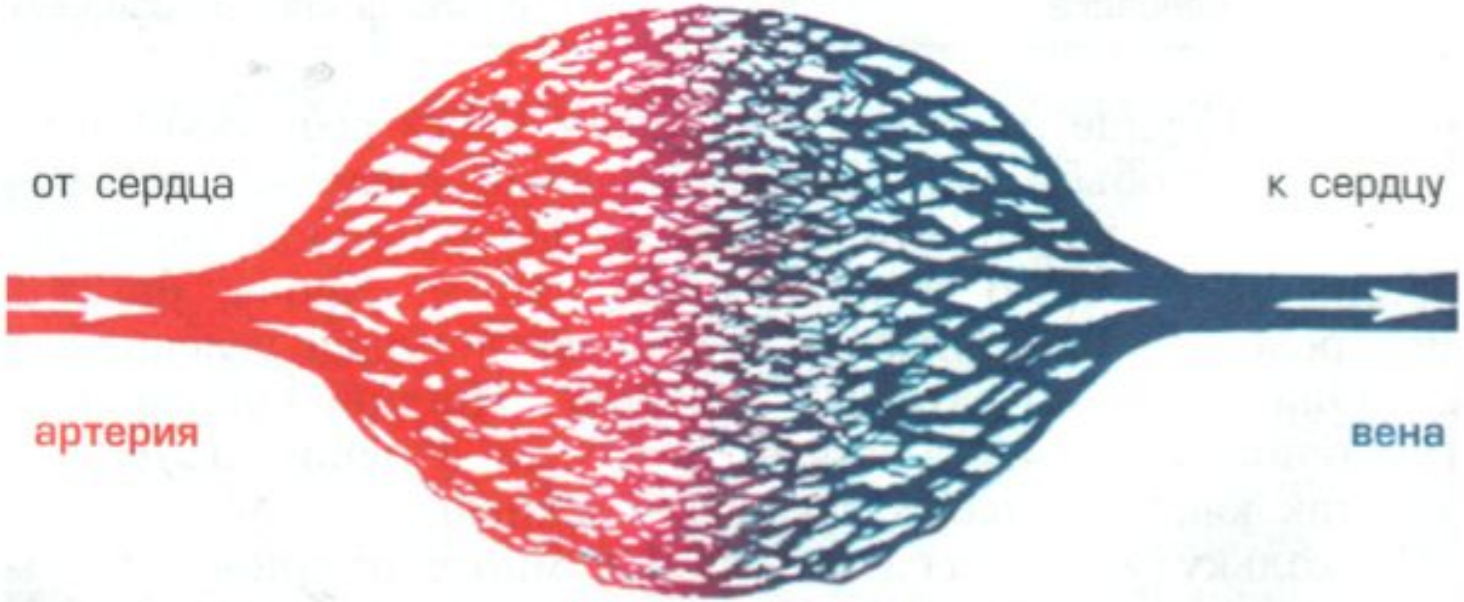

мельчайшие капилляры
несут кровь к каждой клетке

Капилляры

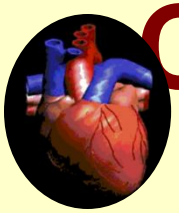

Схема движения крови по организму

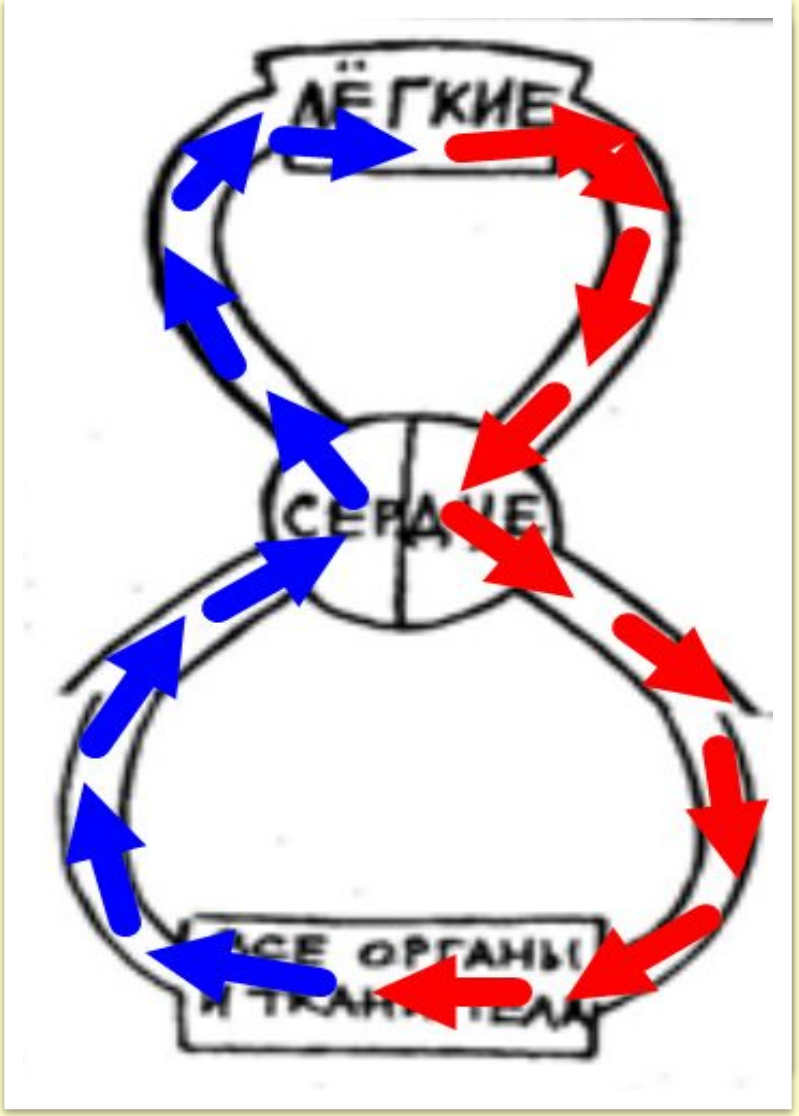

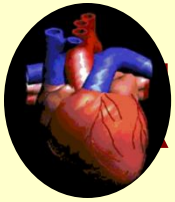

Как сберечь своё здоровье

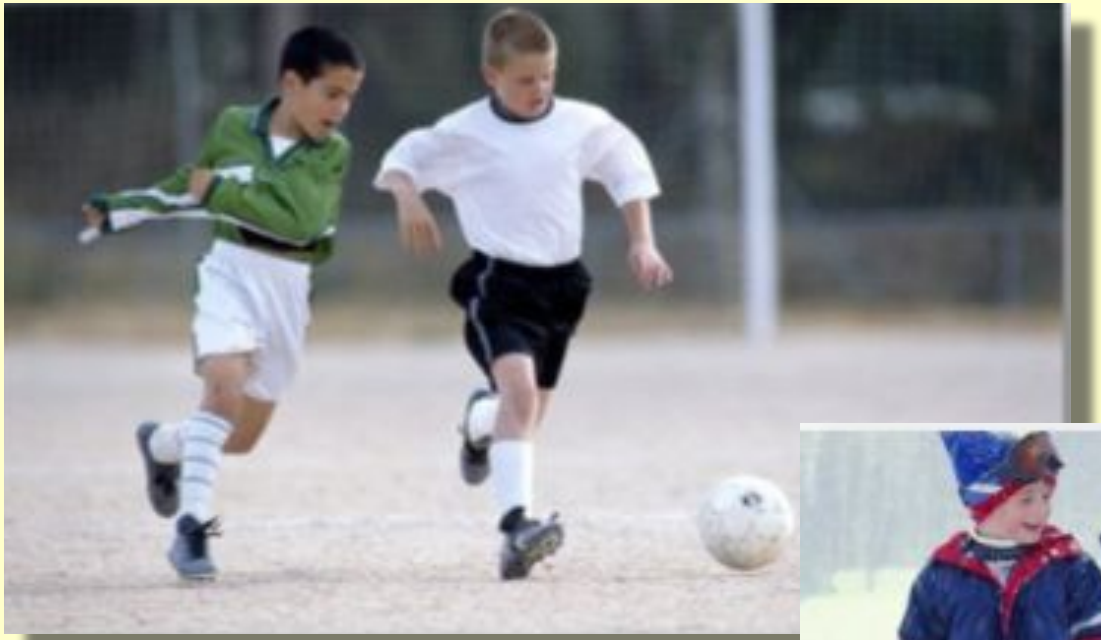

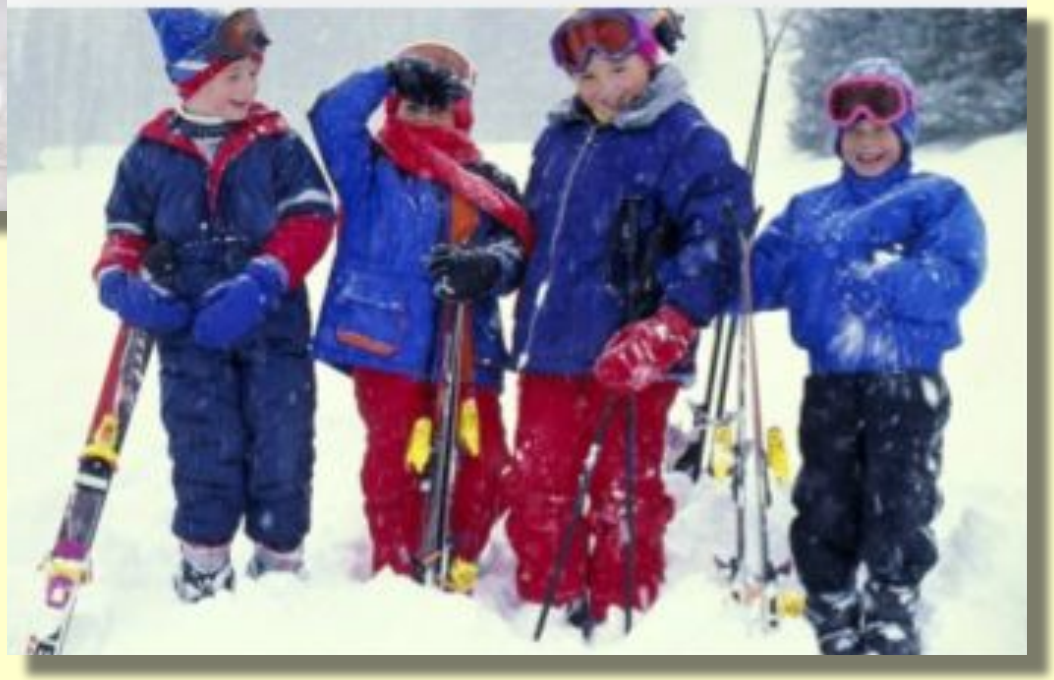

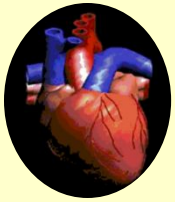

Самостоятельная работа с самопроверкой

Задание 1

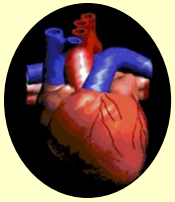

Подчеркни названия веществ, которые не переносятся кровью:

Кислород, пищеварительные соли, углекислый газ, вредные отходы

Самостоятельная работа с самопроверкой

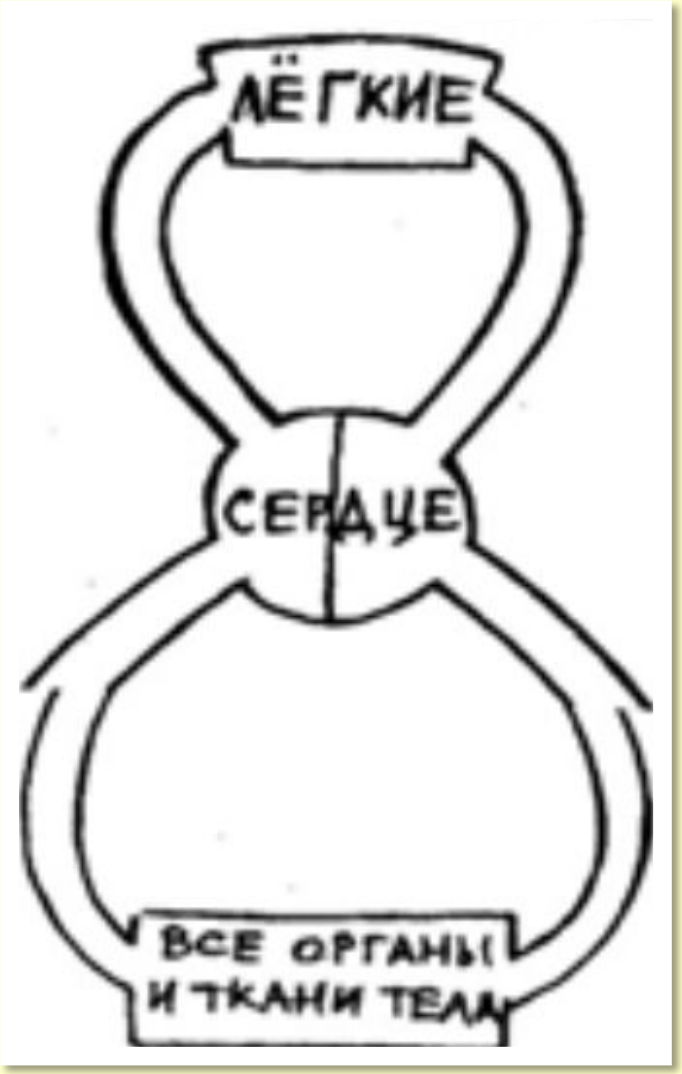

Задание 2

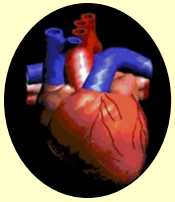

Укажи направление движения крови:

венозной - синей стрелкой,

артериальной – красной стрелкой.

Проверь себя

Задание 1

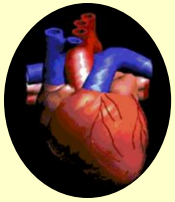

Подчеркни названия веществ, которые не переносятся кровью:

Кислород, пищеварительные соли, углекислый газ, вредные отходы

Проверь себя

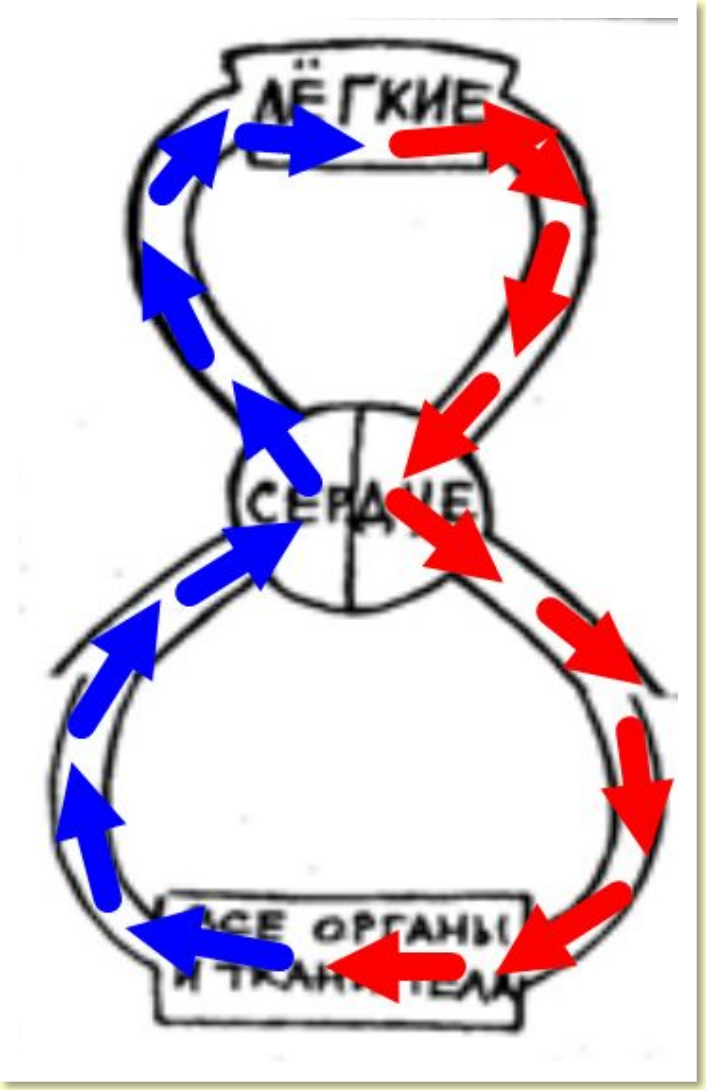

Задание 2

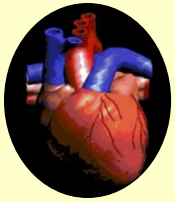

Укажи направление движения крови:

венозной - синей стрелкой,

артериальной – красной стрелкой.

Рекомендации по ЗОЖ

Чаще занимайся физкультурой, и твоё сердце будет здоровым

При работе физическое усилие должно возрастать постепенно

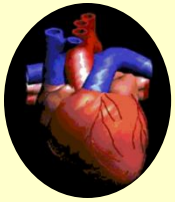

«Здоровье растеряешь –

ничем не наверстаешь»

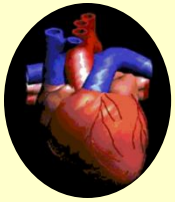

Домашнее задание

- стр.32-35 (в учебнике), ответить на вопросы;
- стр.13 № 1 (в тетрадь),
- 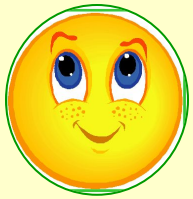 № 2- (по желанию);

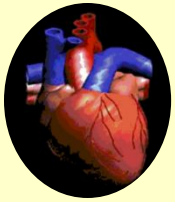

Оцени себя

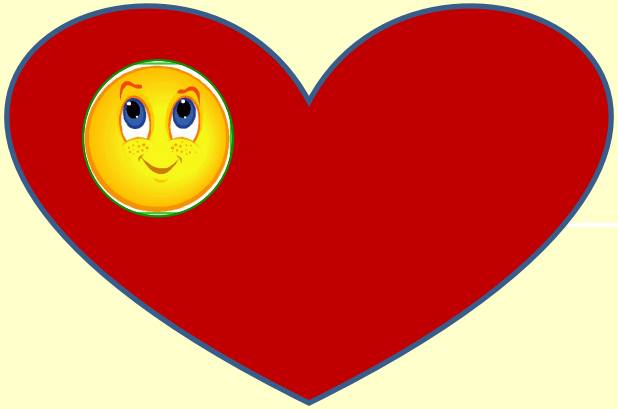

Я понял и могу объяснить другим

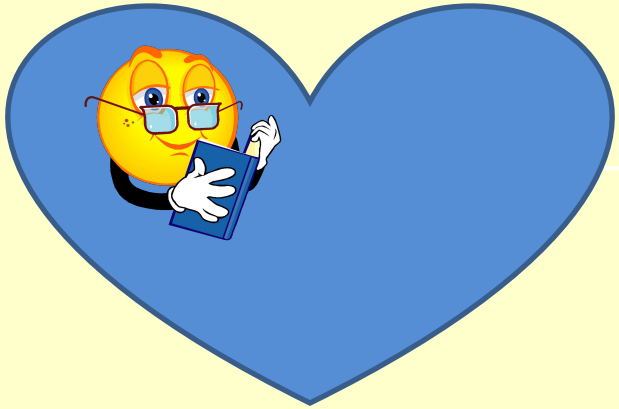

Остались затруднения

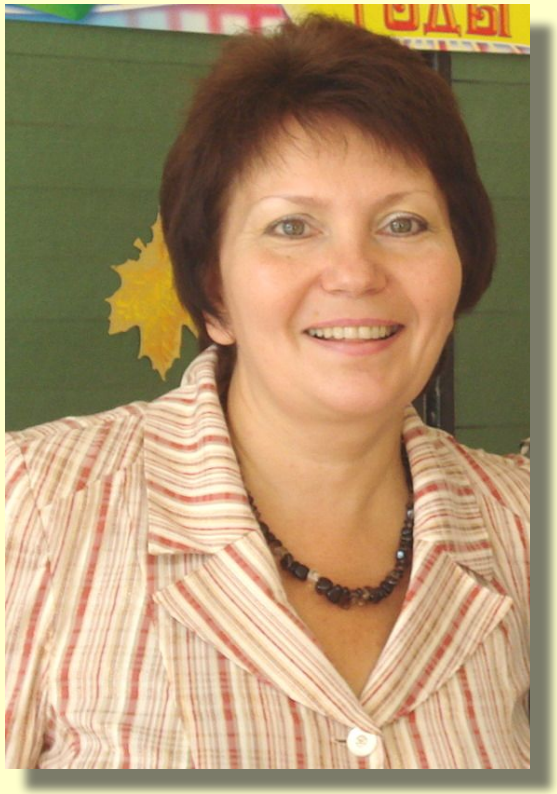

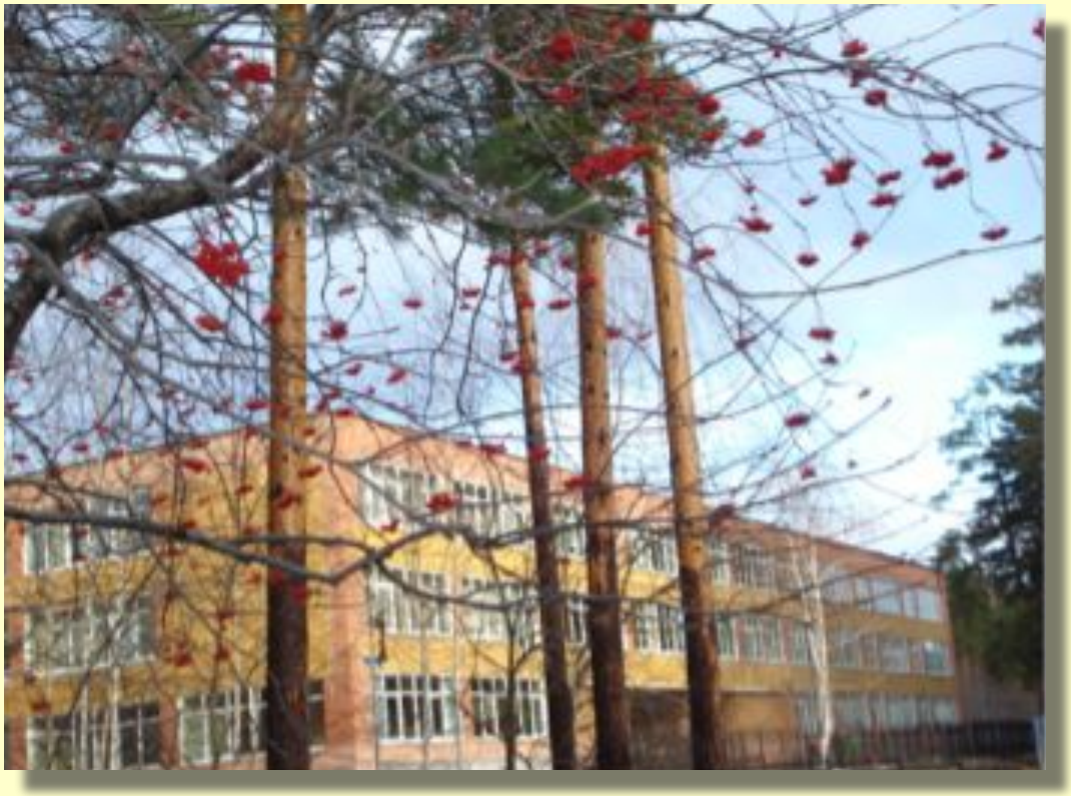

Составитель:

Кабушко Марина Николаевна,

учитель начальных классов, высшей квалификационной категории, почётный работник общего образования РФ

Свердловская область
г.Новоуральск
МОУ "СОШ № 56"

2011