# Сколько квадратов на рисунке?

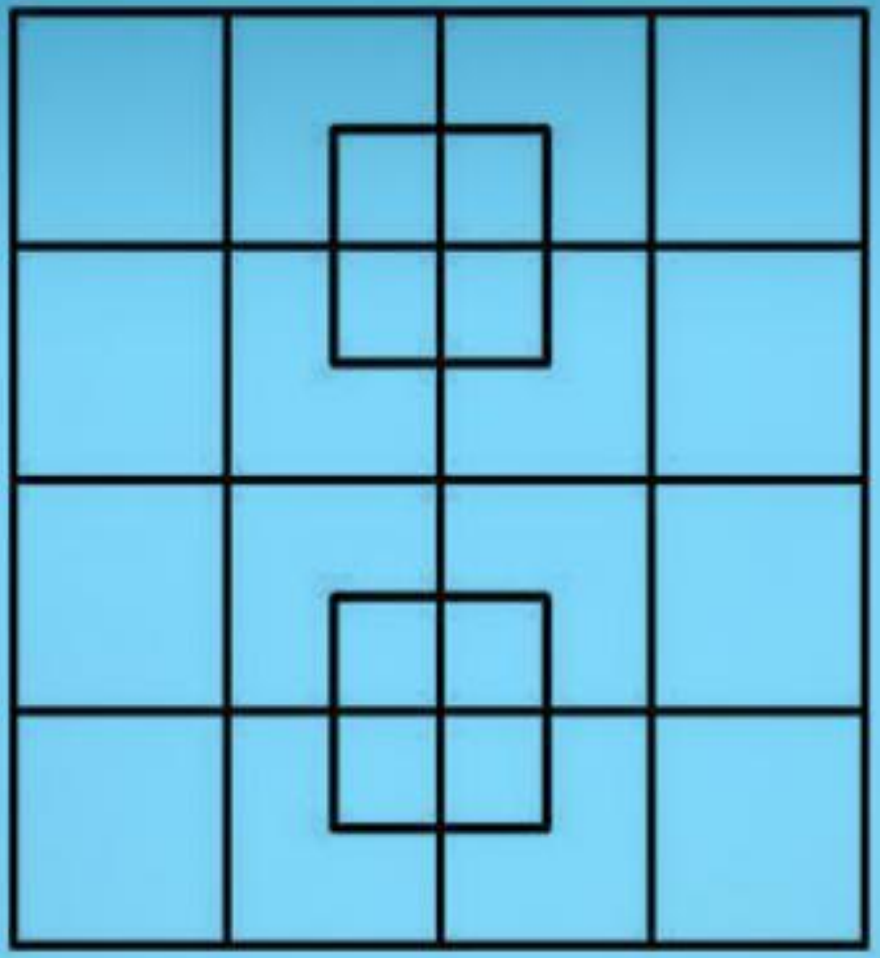

**Сколько треугольников изображено на рисунке?**

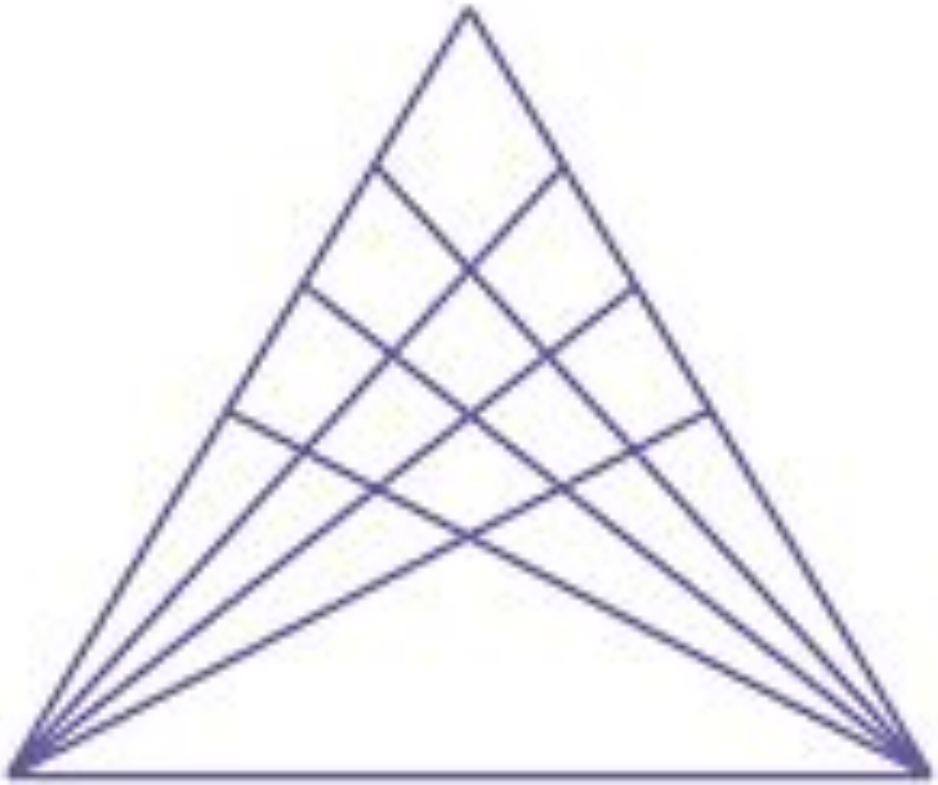

vk.com/BILETAVTO

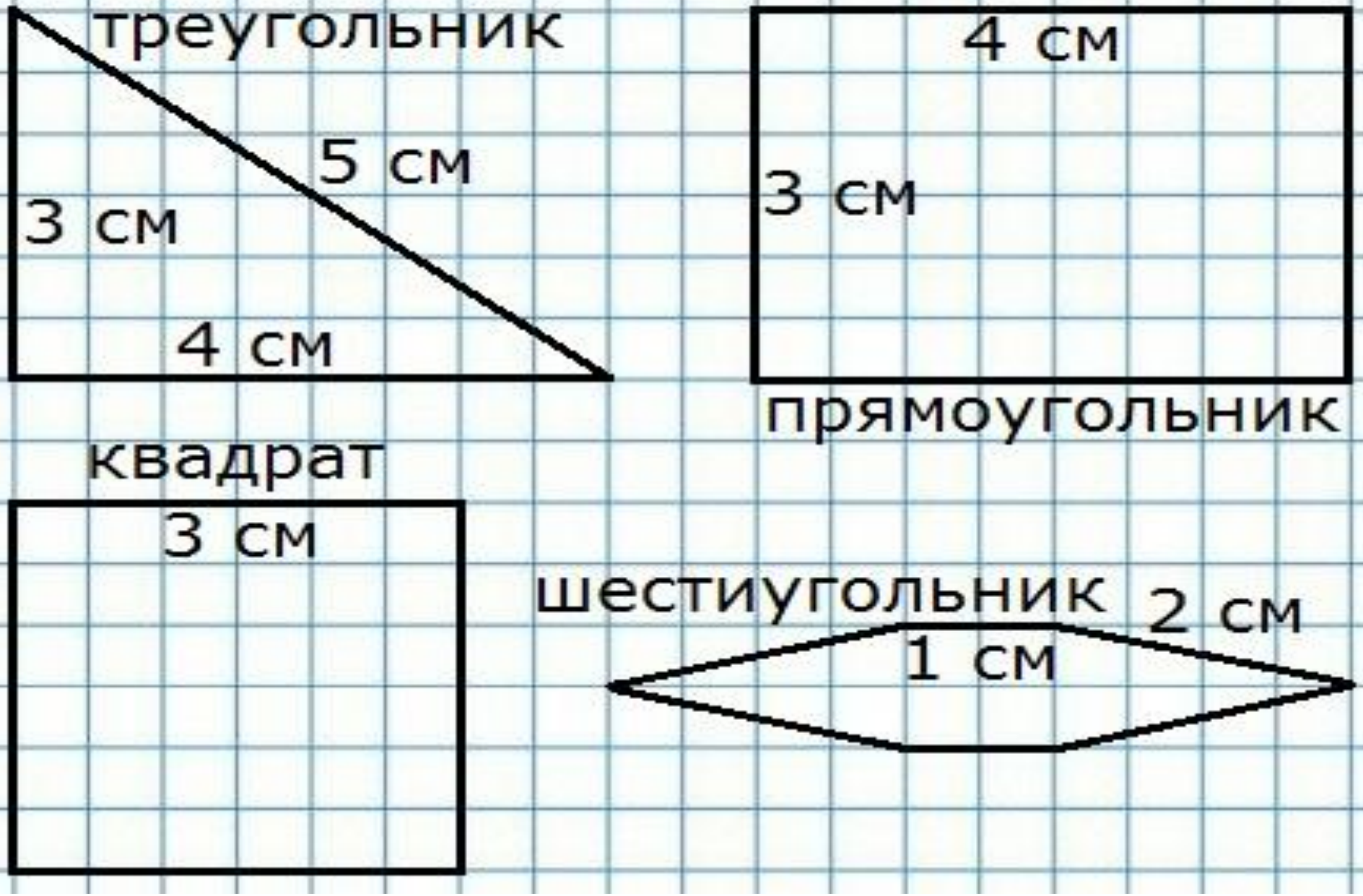


***Найди периметр всех фигур. Для начала вспомни, что периметр- это сумма длин всех сторон. Где можно, используй умножение. Запиши в тетр. по факультативу.***