Порядок выполнения действий. Скобки.

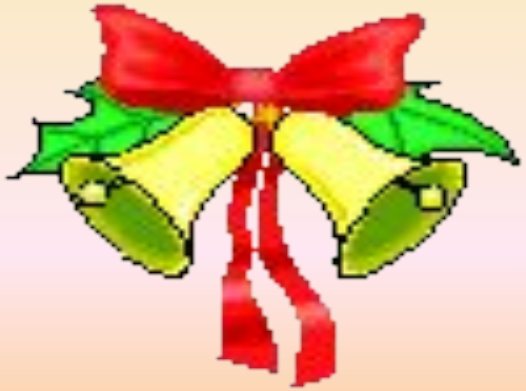

Прозвенел и смолк звонок.
Начинается урок.
Тихо девочки за парту сели,
Тихо мальчики за парту сели,
На меня все посмотрели.

Настрой на урок

- На уроке наши глаза внимательно
  Смотрят и все … (видят).
  Уши внимательно слушают
  И всё …(слышат).
  Голова хорошо … (думает).

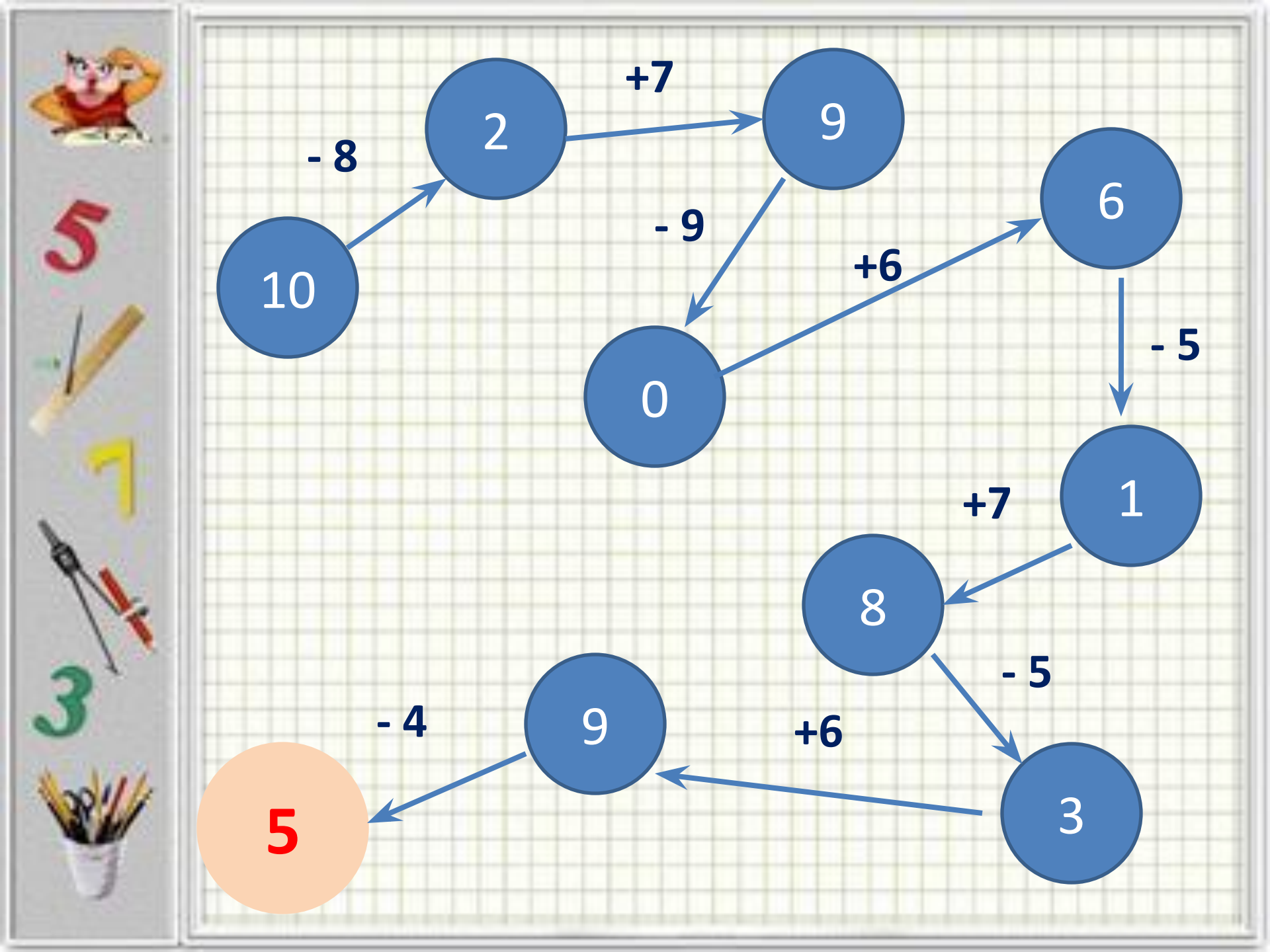
10
- 8
2
+7
9
- 9
0
+6
6
- 5
1
+7
8
- 5
3
+6
9
- 4
5

29 ноября
Классная работа

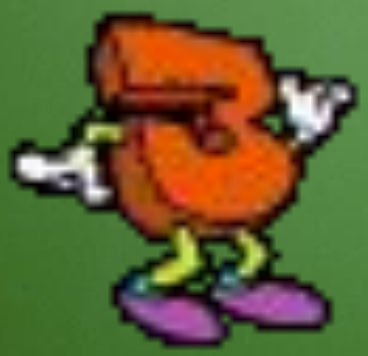

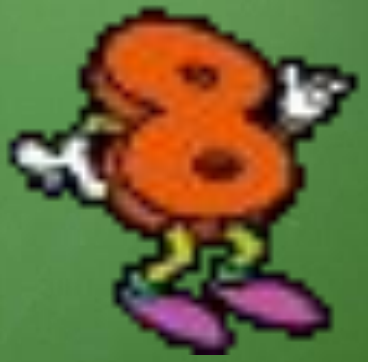

Учимся писать цифру

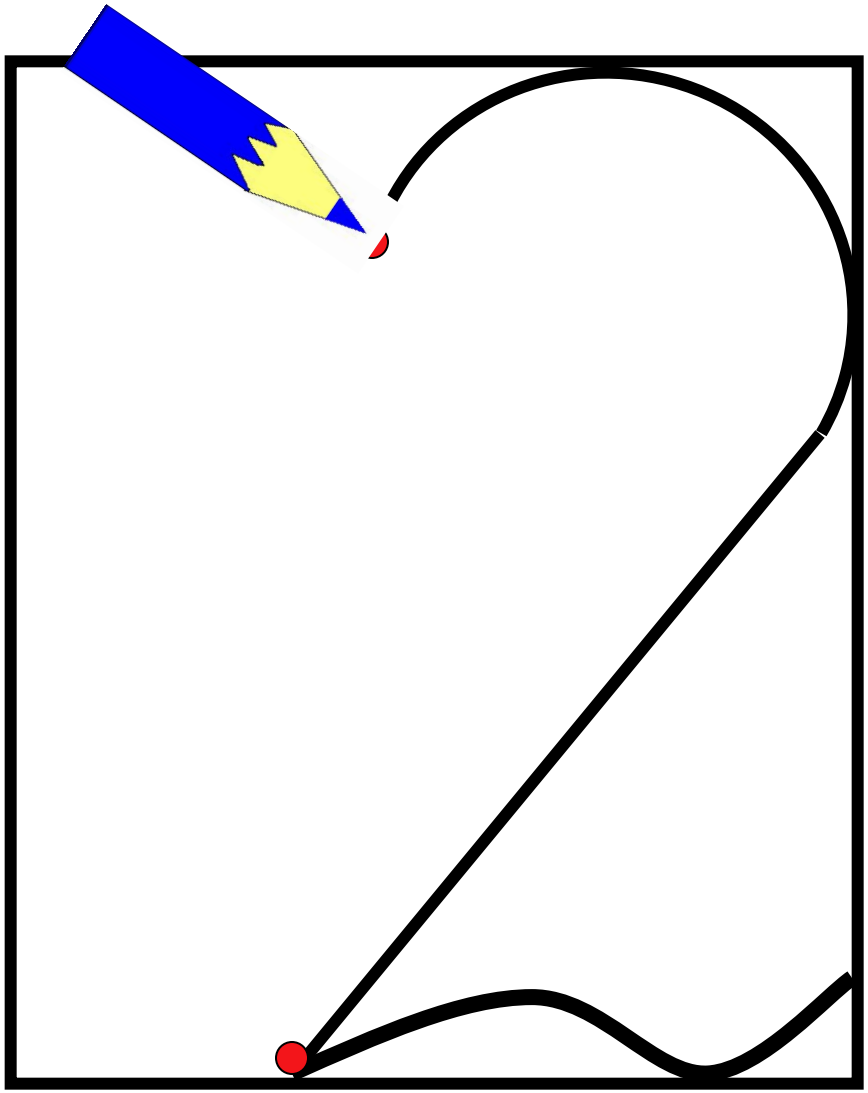

Два похожа на гусёнка
С длинной шеей,
Шеей тонкой.

Учимся писать цифру

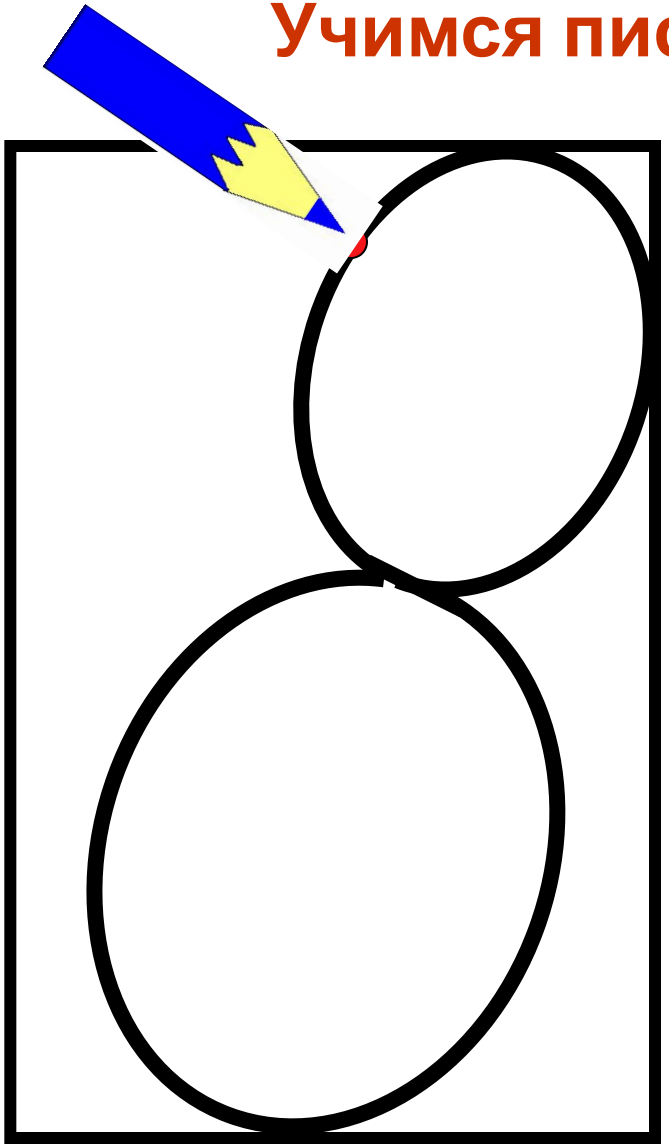

У восьмёрки два кольца без начала и конца.

Сравните числа и выражения

39 .>. 29 **80 .<. 100**

64 .>. 63 **49 .<. 94**

40 .<. 41 **20 .<. 40**

83 .>. 82 **77 .<. 88**

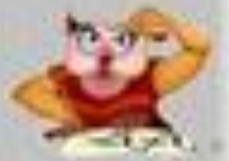

1. 8 - 5 + 3

2. 8 - 5 - 3

3. 8 + 5 + 3

4. 8 + 5 - 3

Обсудим

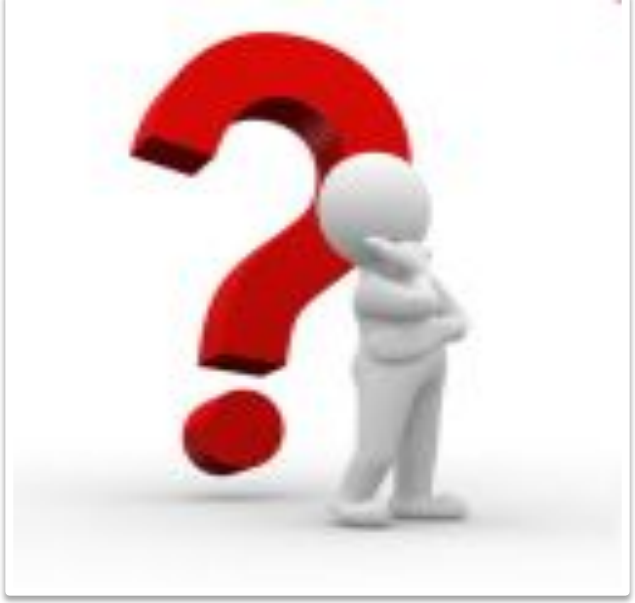

$$9 - (10 - 7) = ?$$

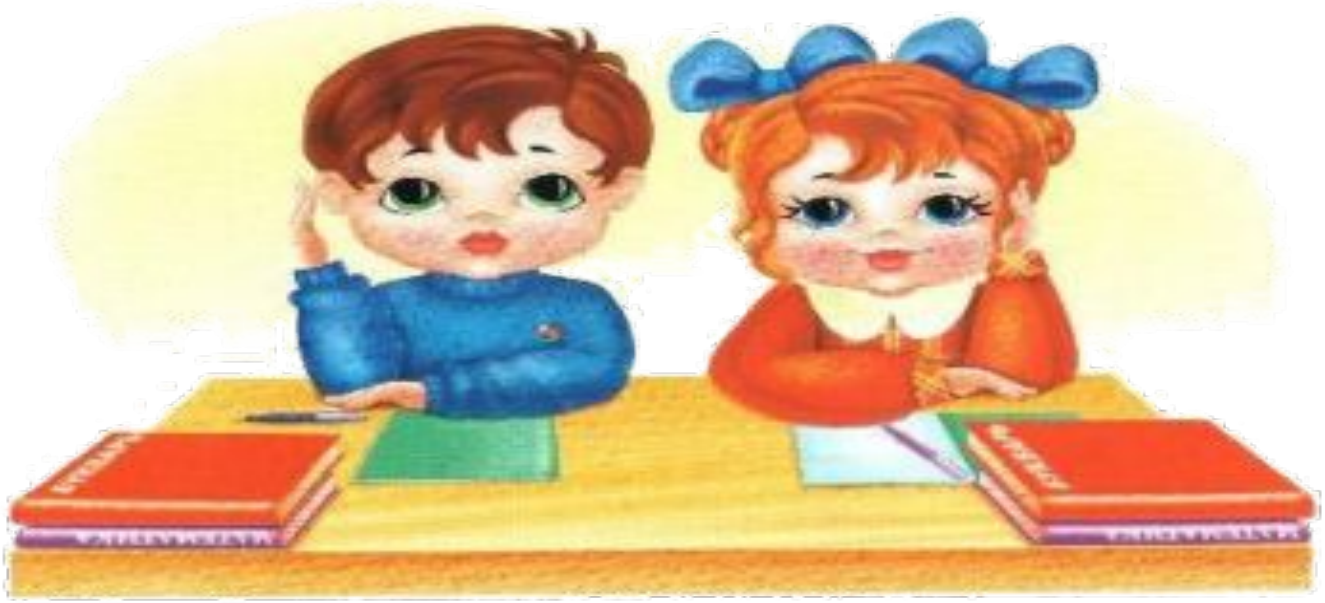

Обсудим

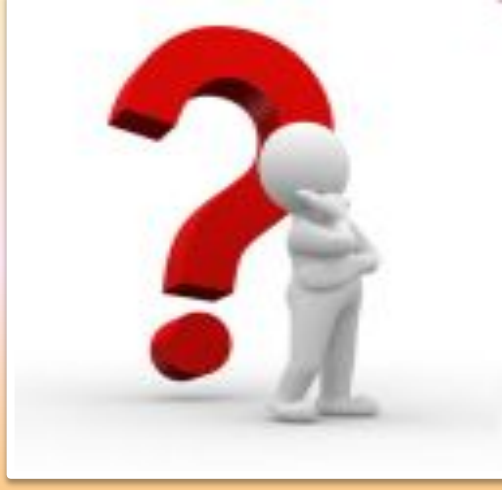

Предположите название темы урока?

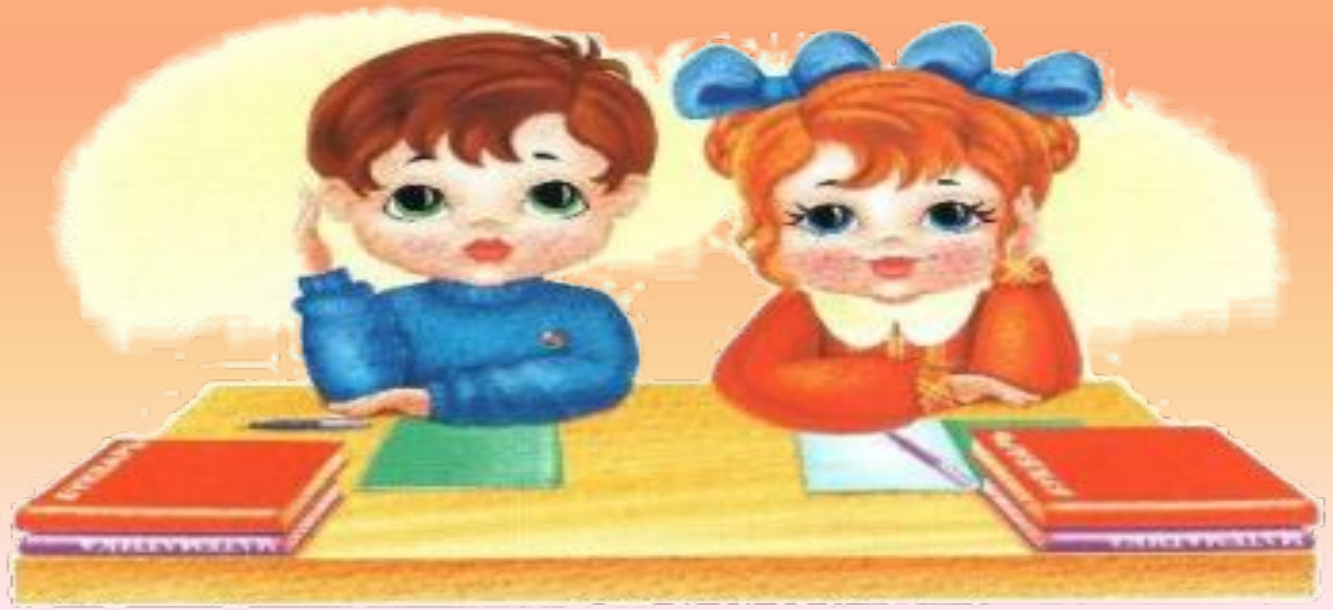

Учебник: стр. 38 правило

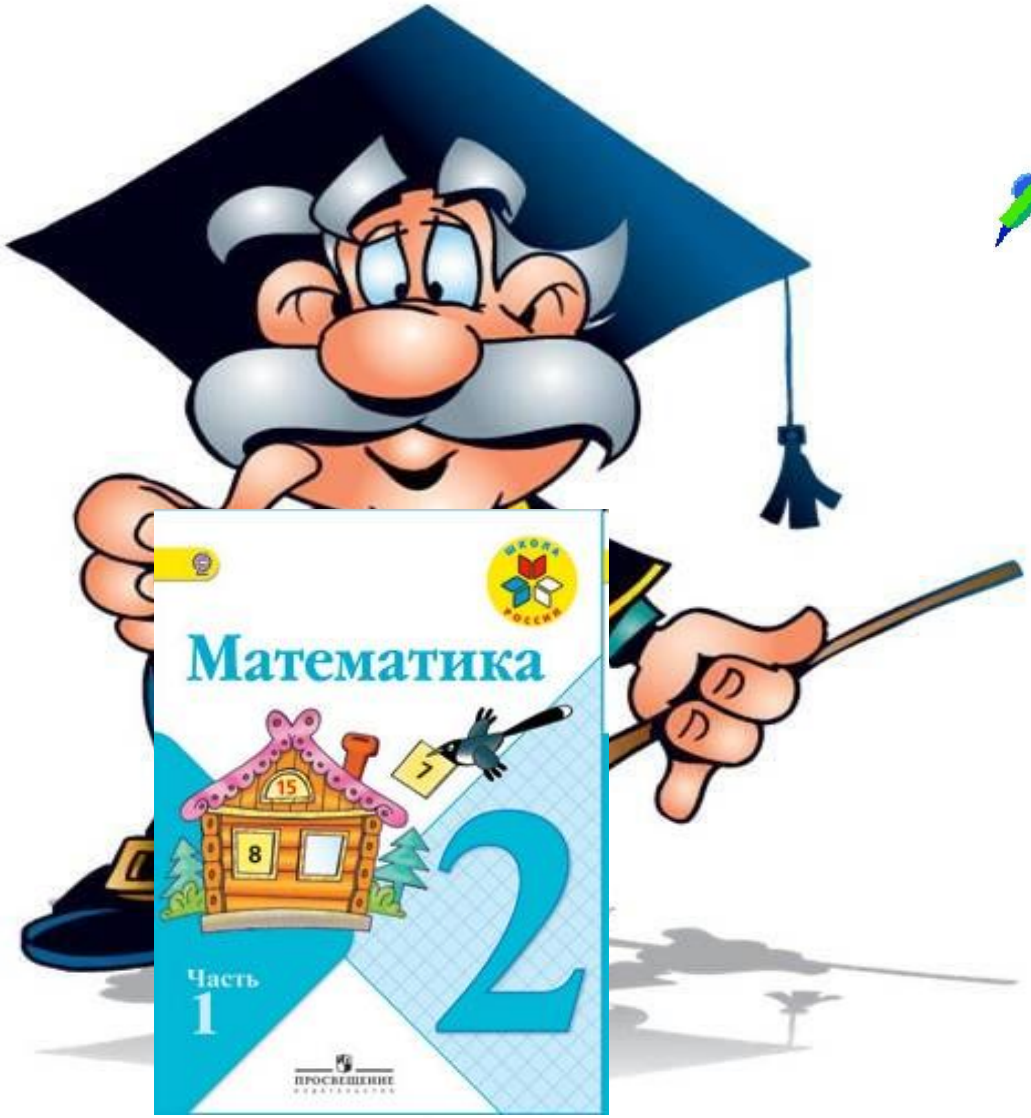

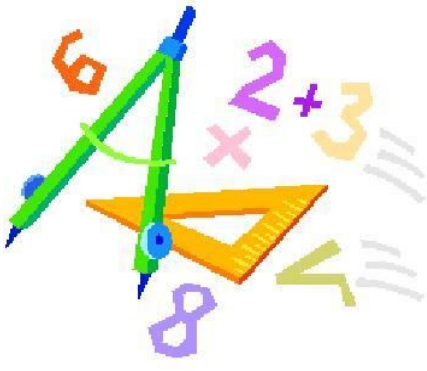

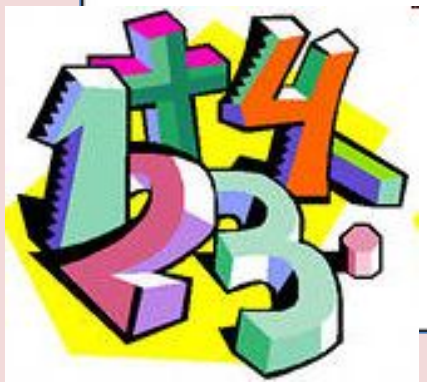

Прочитайте записи и выполните действия.

6 + (3 + 1)=

(6 + 3)+ 1 =

8 – (2 + 3) =

(8 – 2) + 3 =

(4 + 6) – 3 =

4 + (6 – 3) =

Физминутка

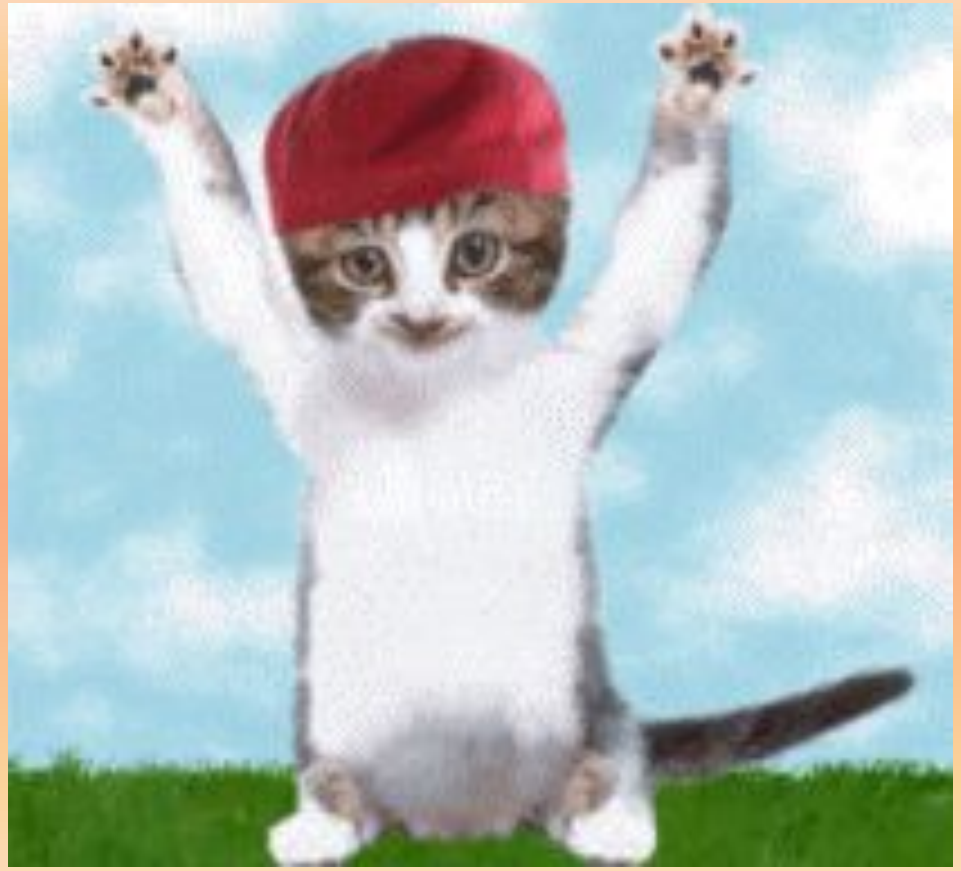

Физминутка.

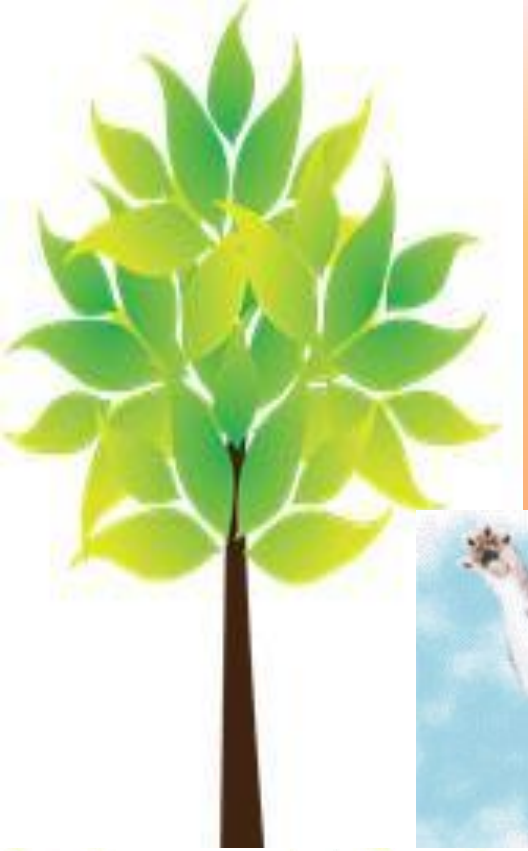

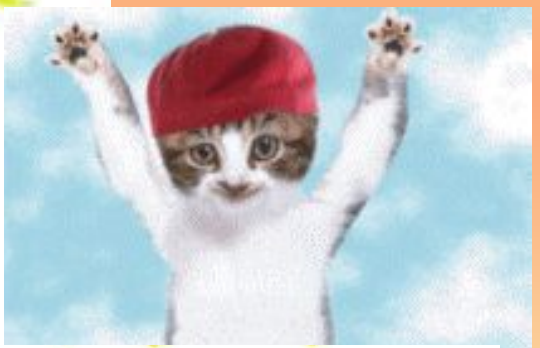

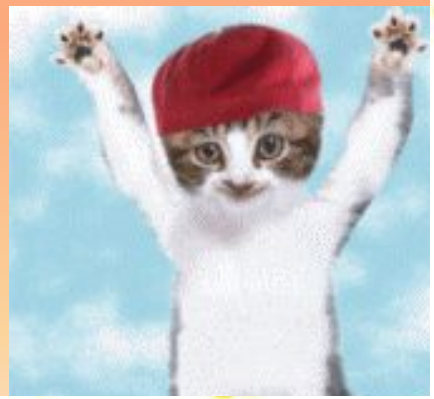

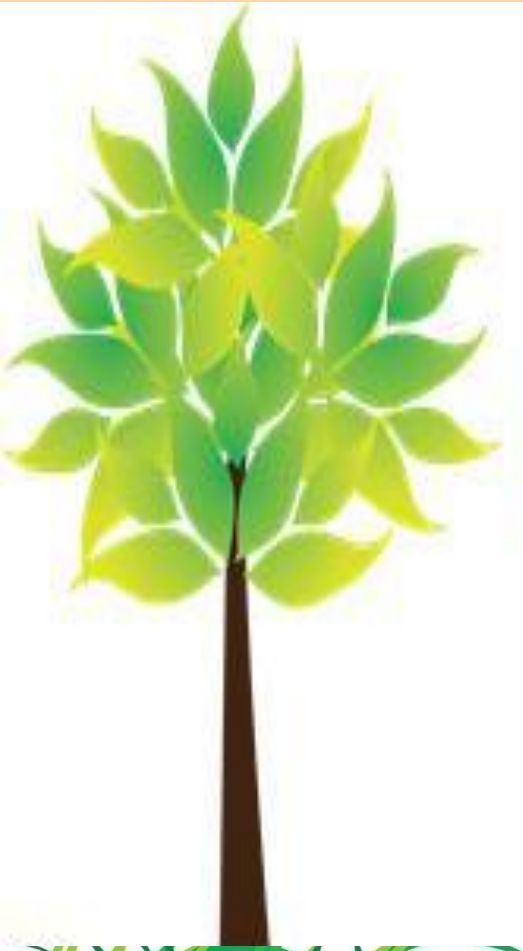

Физминутка.

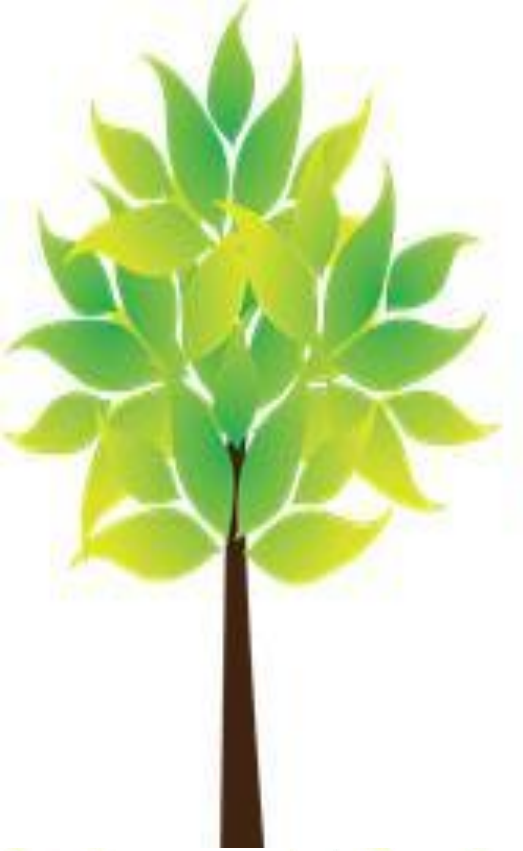

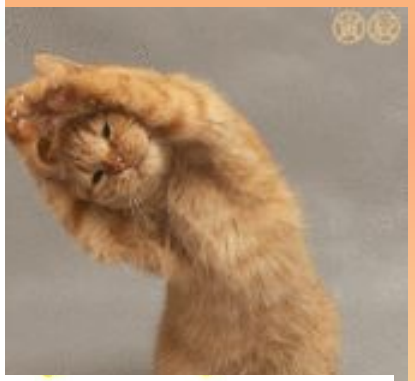

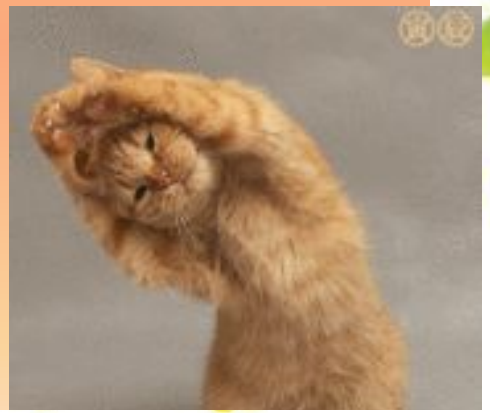

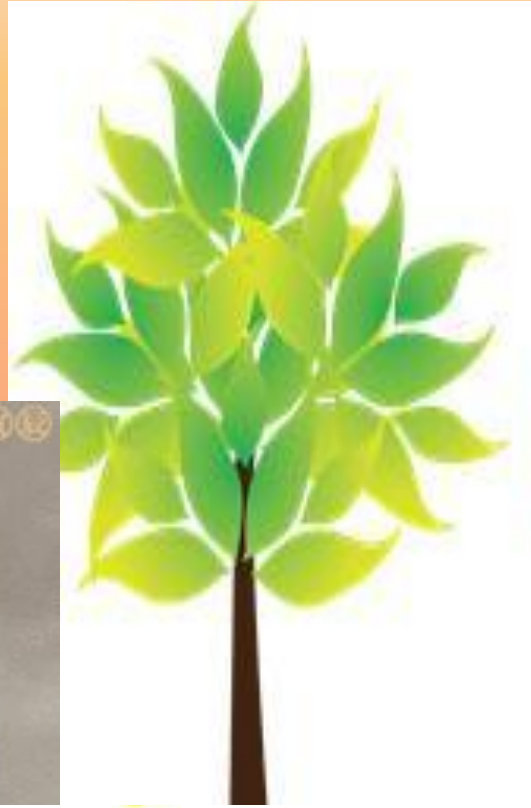

Физминутка.

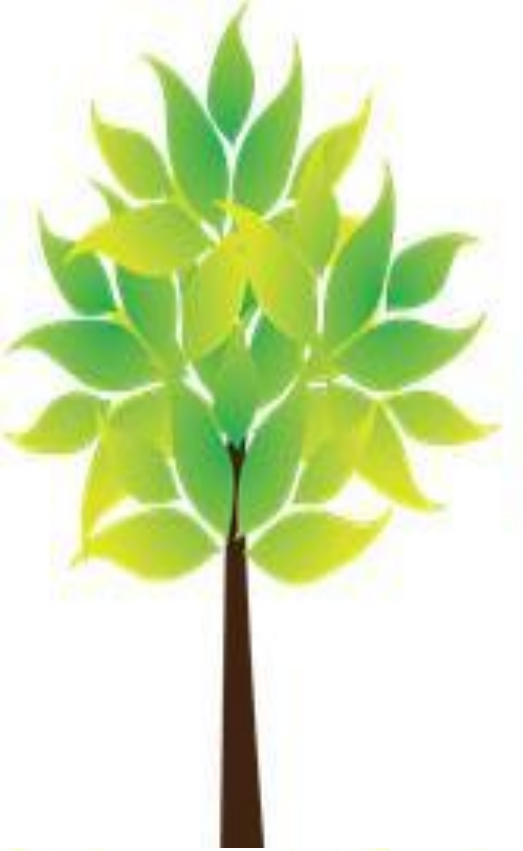

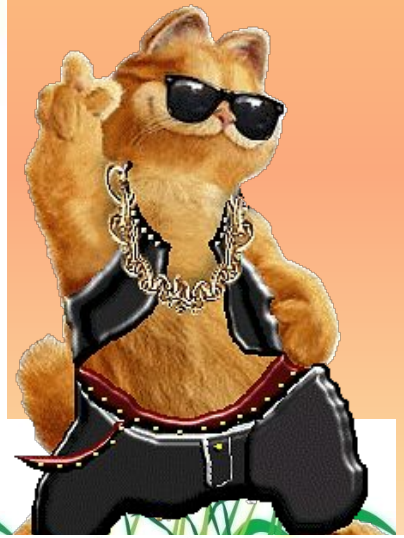

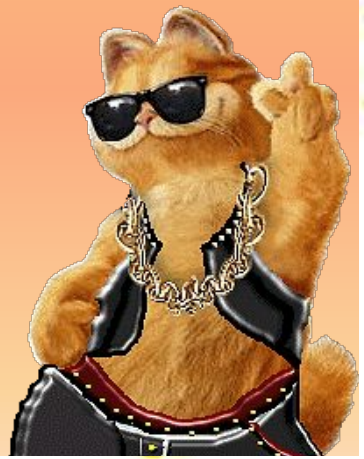

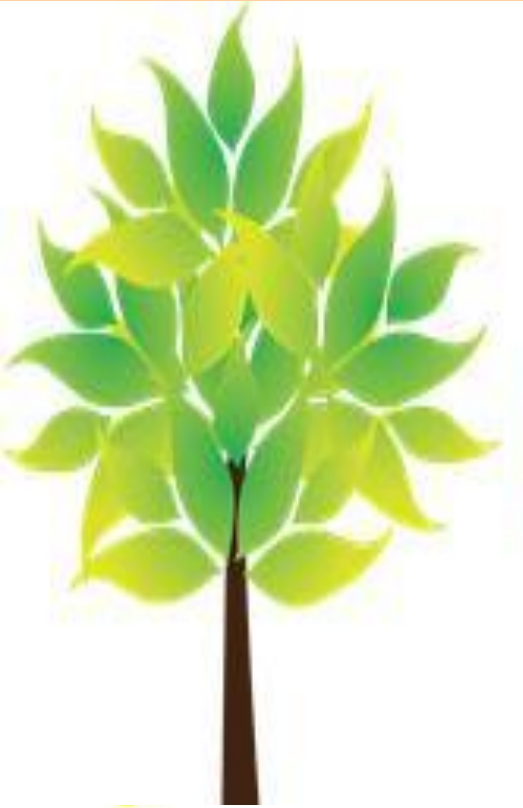

Физминутка.

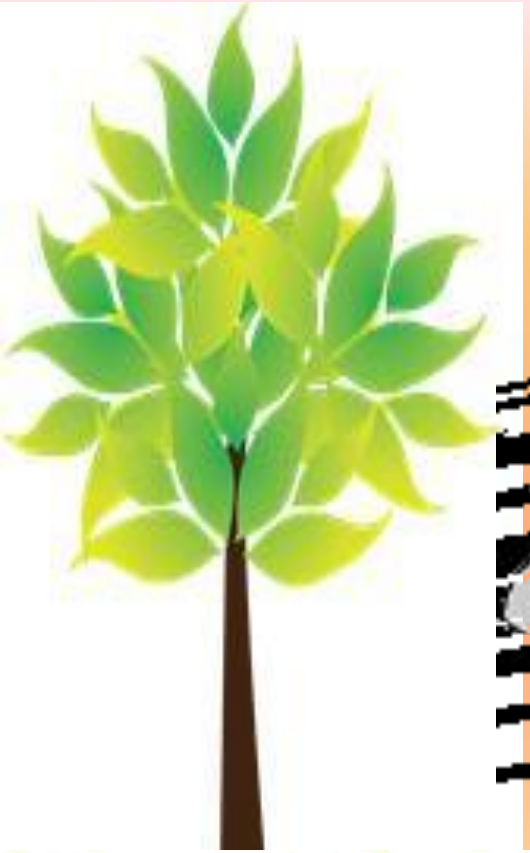

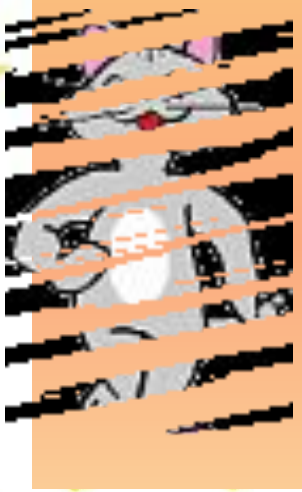

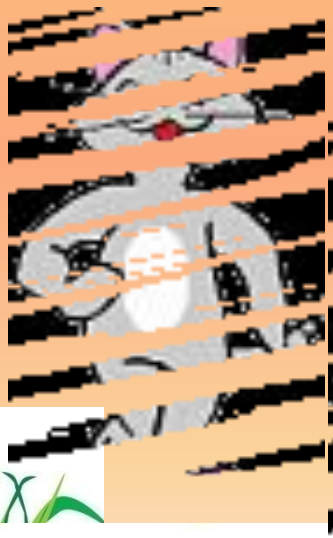

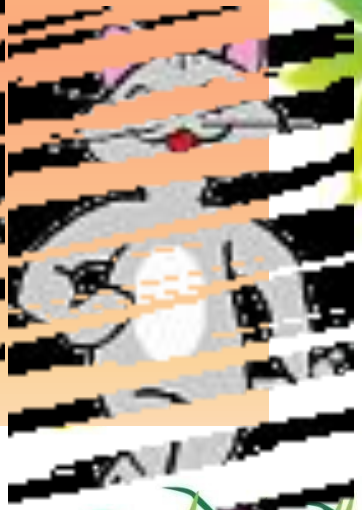

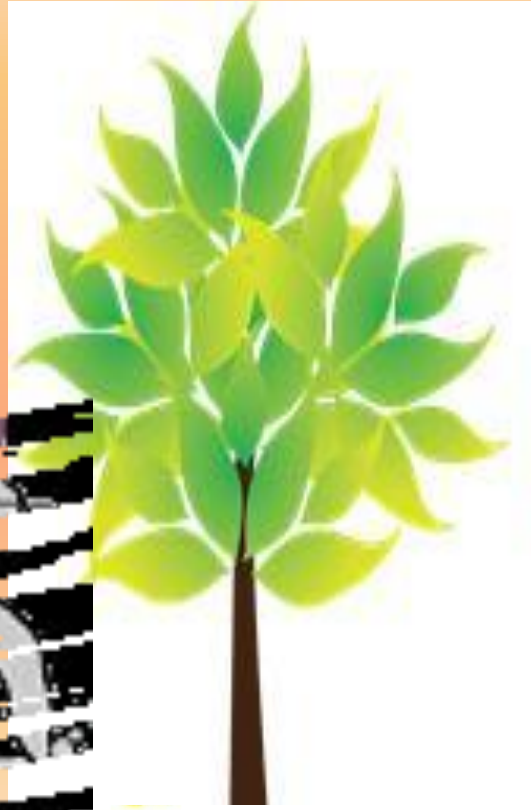

Спишите, расставляя скобки так, чтобы равенства стали верными.

4 – 1 + 2 = 1

8 – 5 + 1 = 2

6 – 3 – 2 = 5

10 – 4 + 5 = 1

Учебник: стр. 39 под чертой

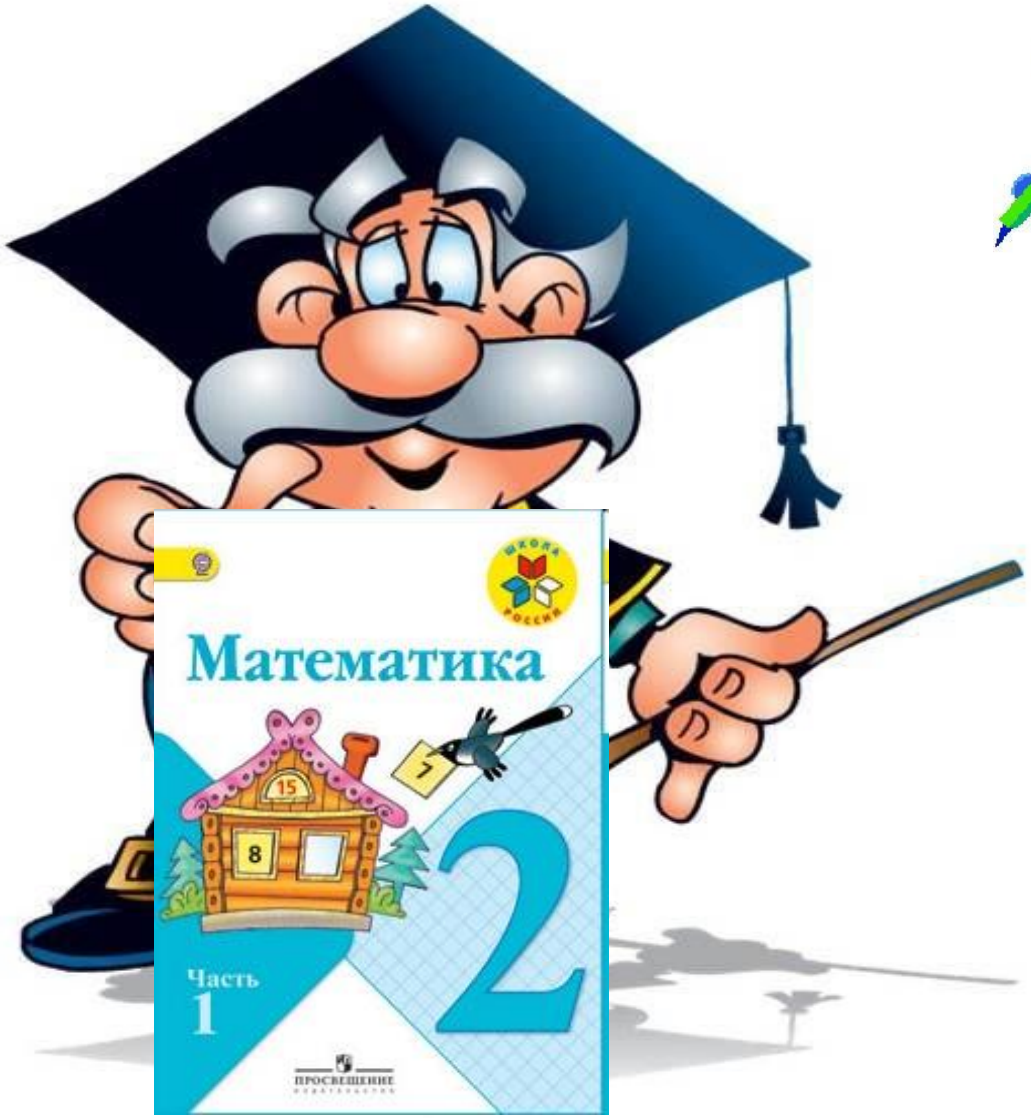

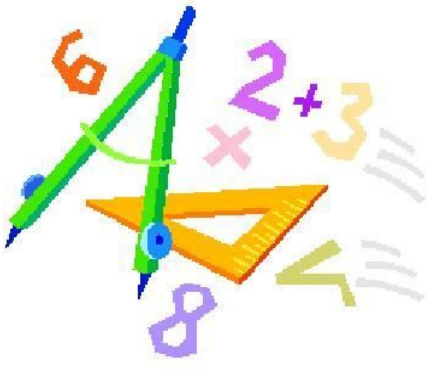

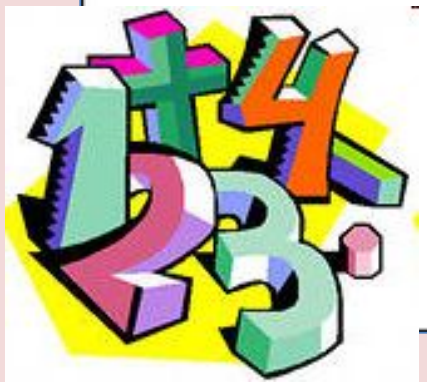

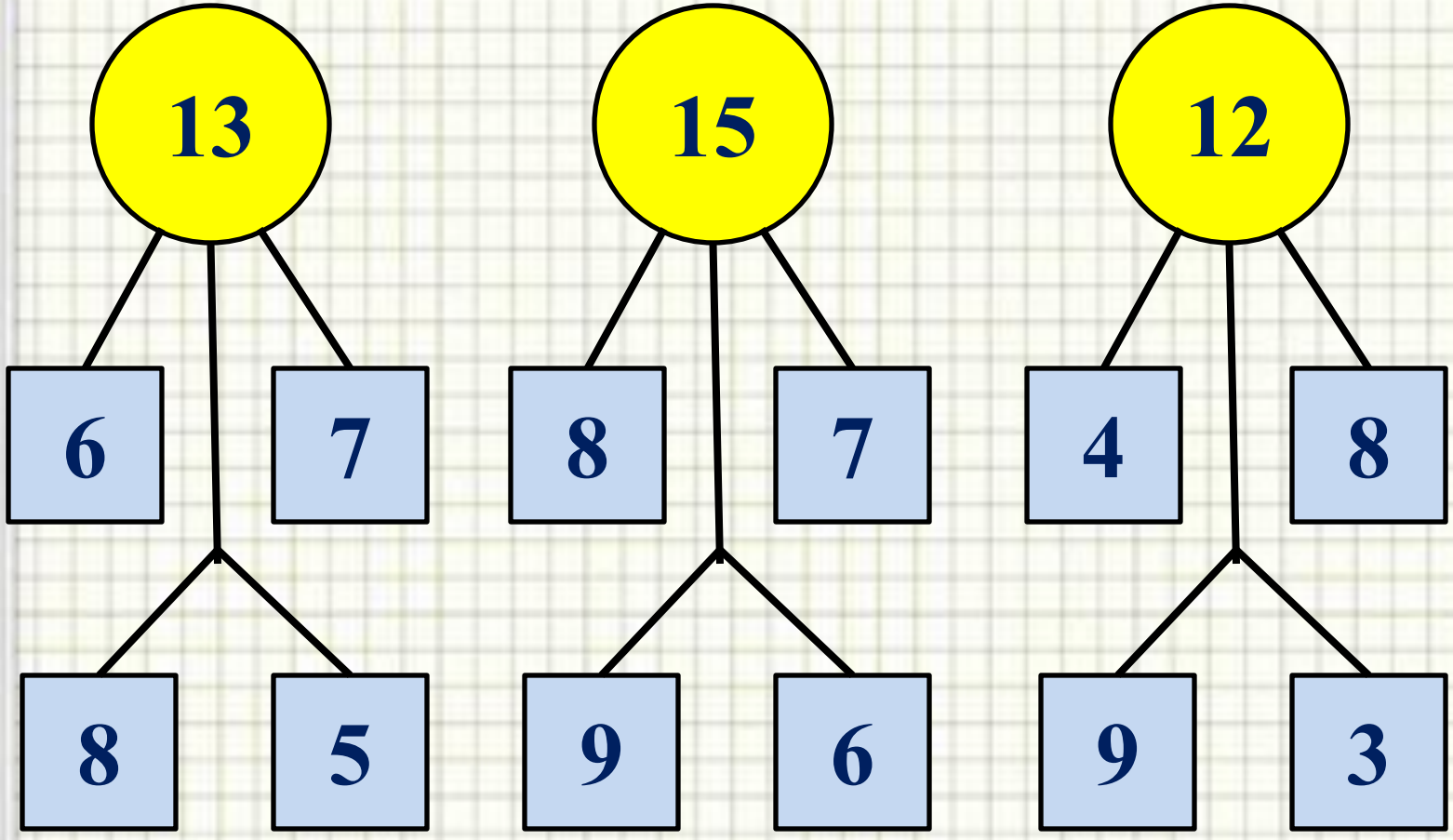
13
6
7
8
5
15
8
7
9
6
12
4
8
9
3

Учебник: стр. 38№3,4

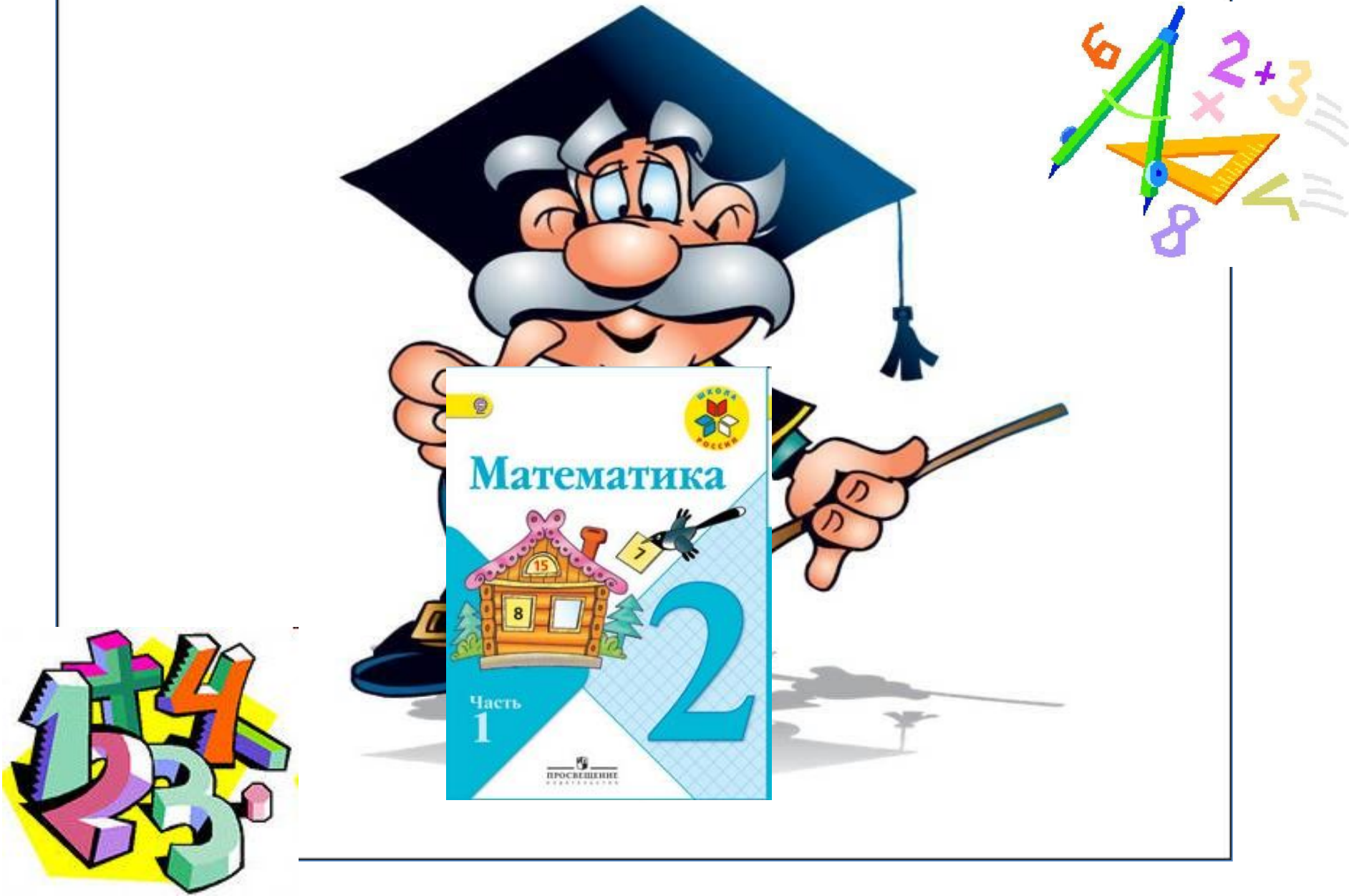

Рефлекия

Какое задание вам больше всего понравилось на уроке?

- А сейчас оцените своё настроение и покажите карточку нужного цвета:

***Отличное* – зеленая карточка**

***Хорошее* –жёлтая карточка.**

***Не очень* –красная карточка.**

Домашнее задание.

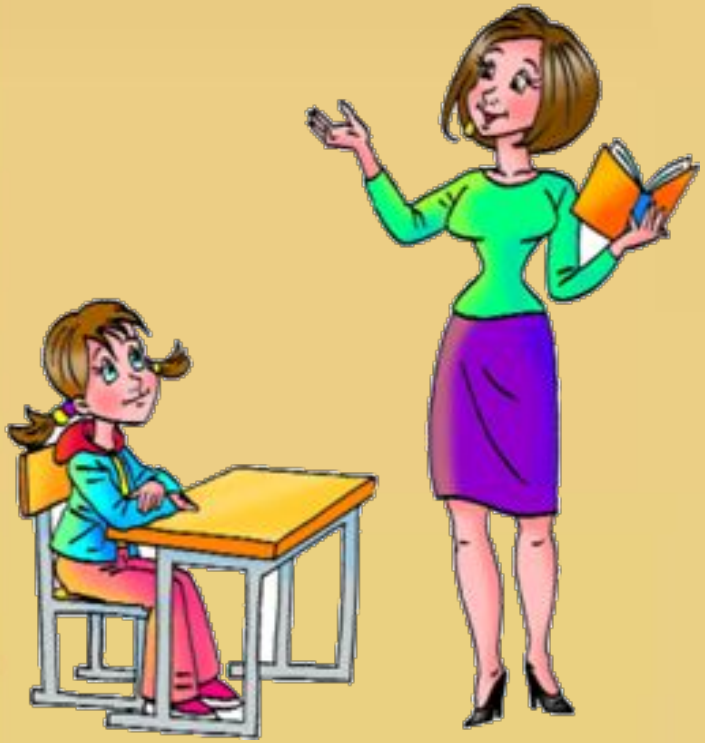

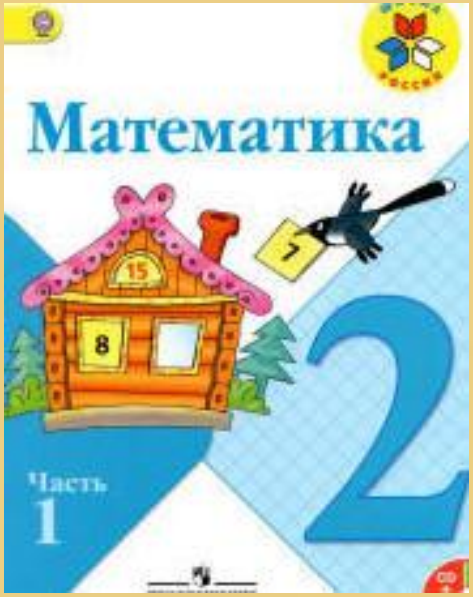

Стр.39 № 5,6