Признаки равенства треугольников.

Автор: учитель математики Елисеева Т.Е.

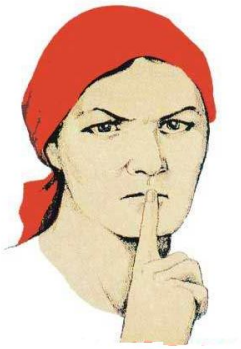

Игра «Молчанка»

1)

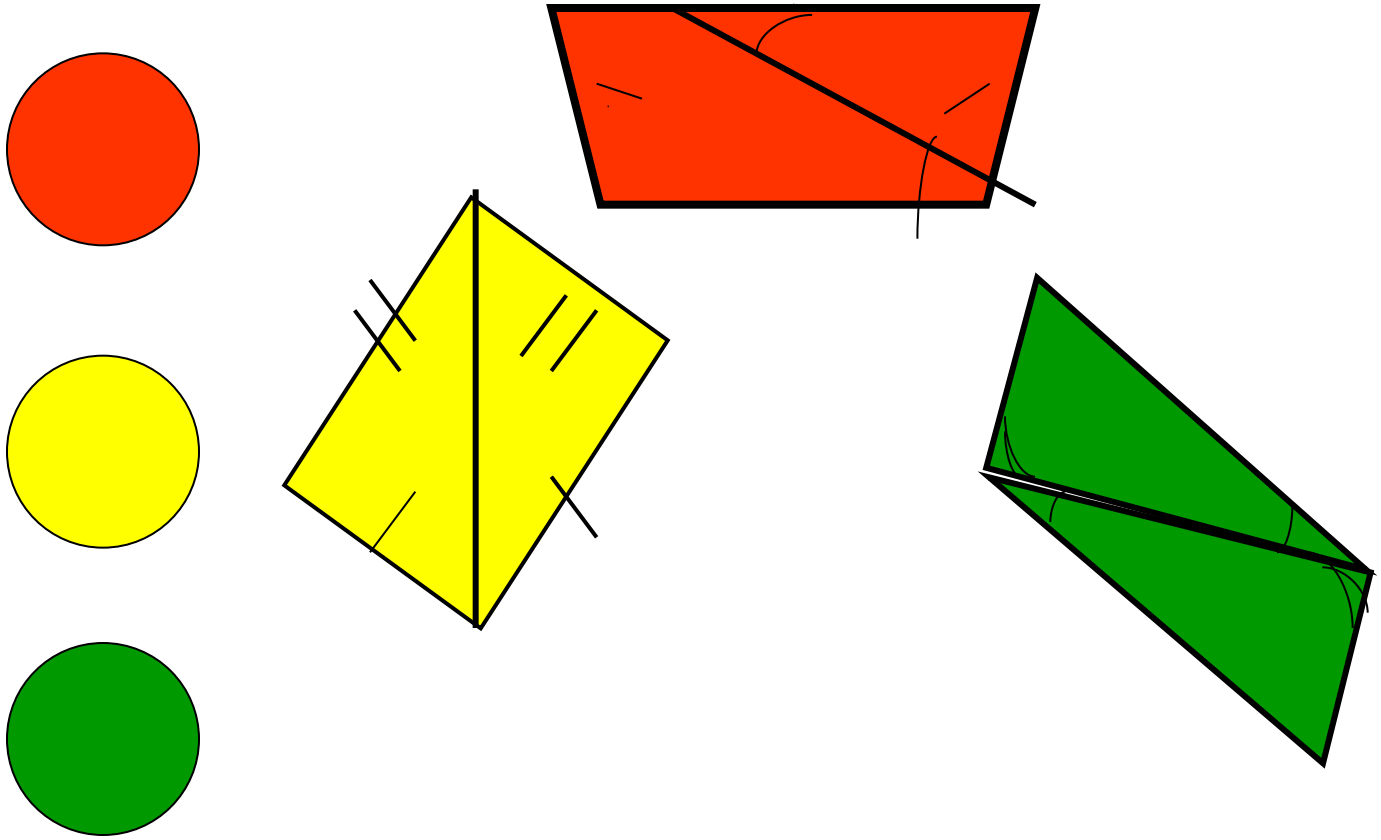

Укажите, на каком из приведённых ниже рисунков треугольники равны по 3 признаку ? (по 2 признаку ?)

***2)**

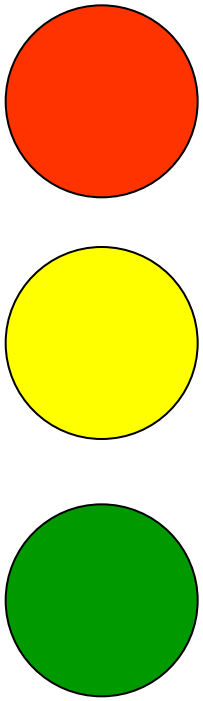

В силу какого признака равенства треугольников*

△BAD= △FAC ?

1 признак

2 признак

3 признак

***2)**

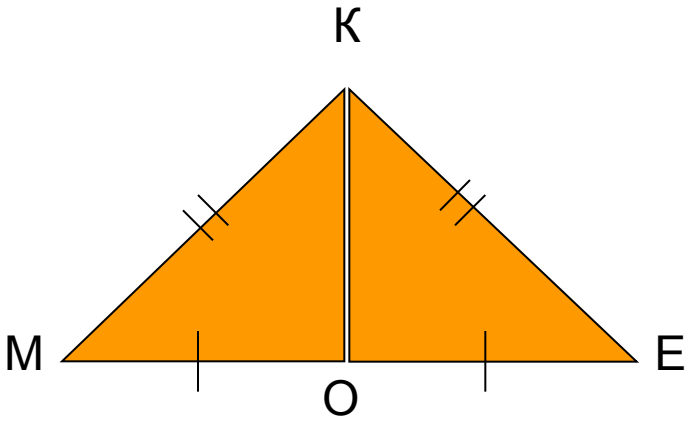

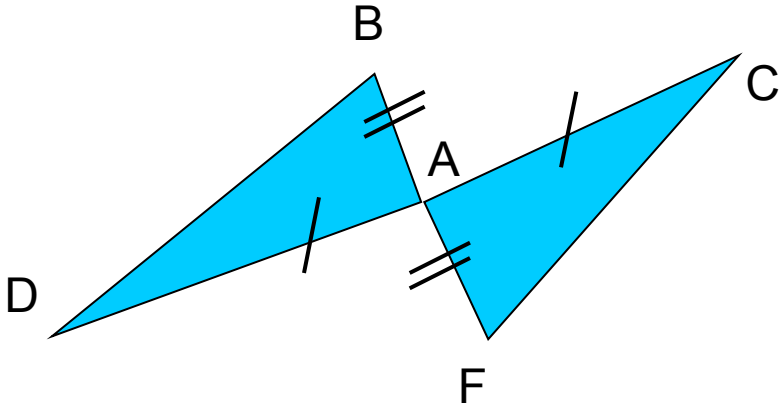

В силу какого признака равенства треугольников*

△MOK= △EOK ?

3) В силу какого признака равенства треугольников △POE = △PKE ?

***3)**

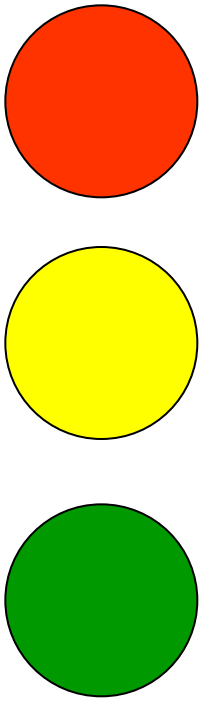

В силу какого признака равенства треугольников △BAM = △FAC ?*

1 признак

2 признак

3 признак

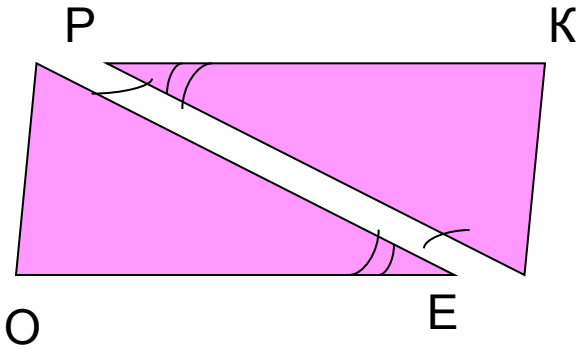

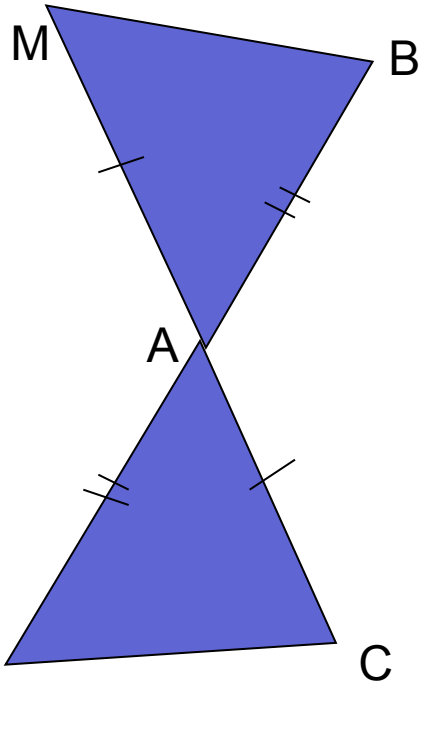

*4)

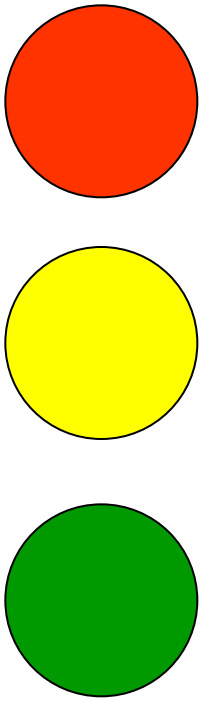

< D = 60*.*
Найти < F

4) < B = 30.*
Найти < A

60*

30*

120*

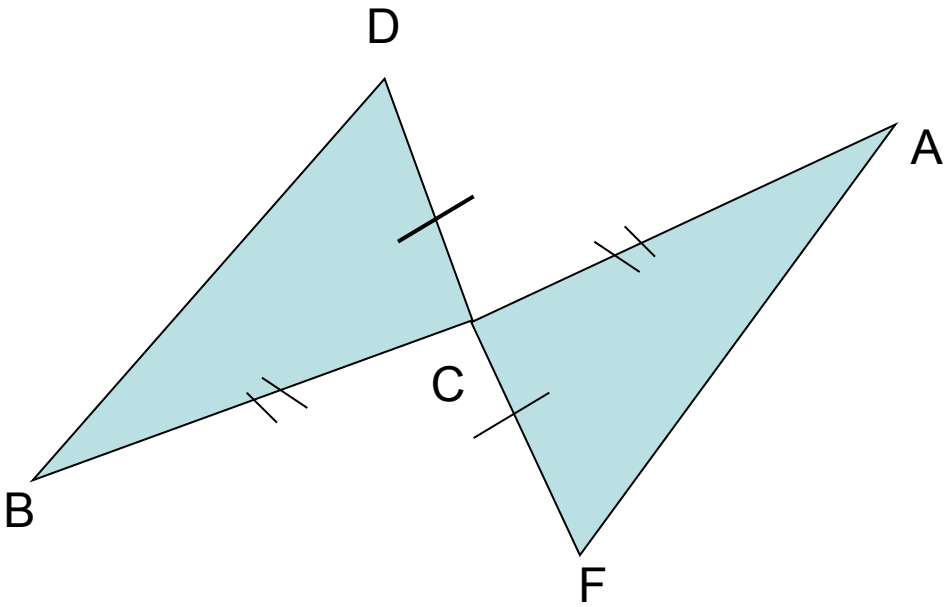

5)

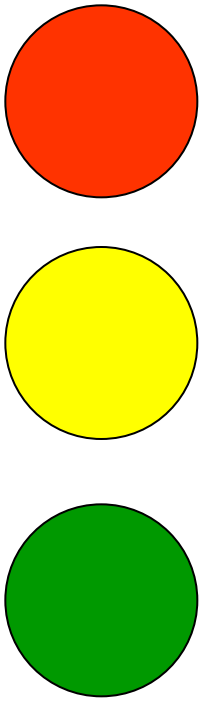

CD = 15 см. Найти AB.

5) AO = 6 см. Найти OD.

6 см

10 см

15 см

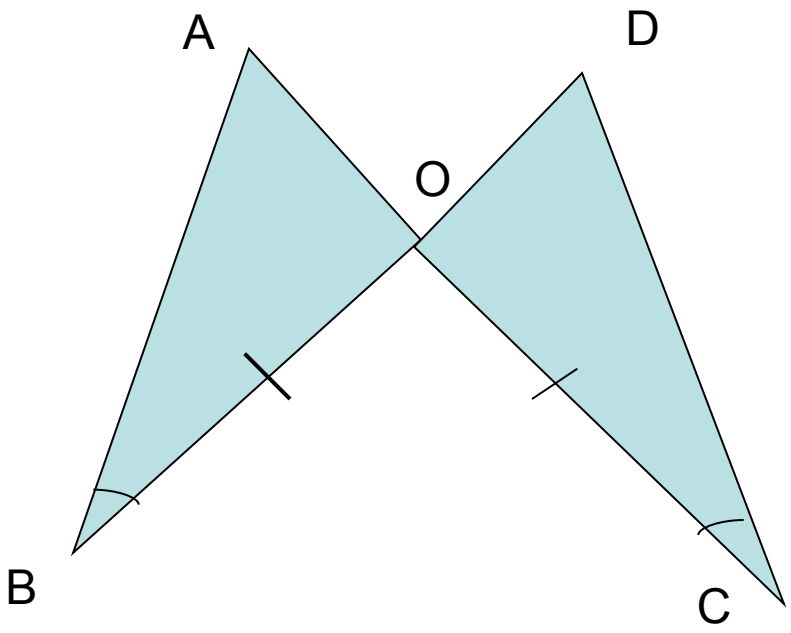

6)

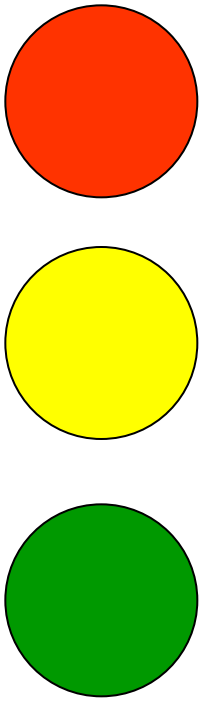

Сколько медиан можно провести в треугольнике?

Одну

Две

Три

6) Сколько высот можно провести в треугольнике?

7)

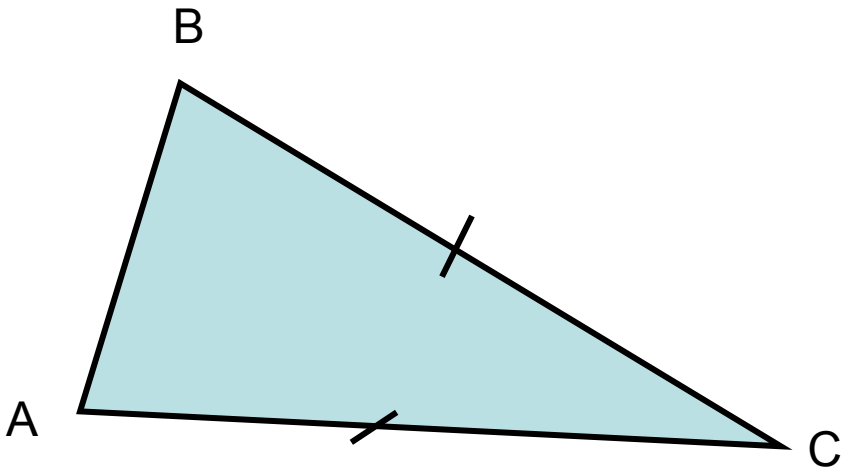

Как называется сторона AB?

8) Как называется сторона AC?

основание

боковая

медиана

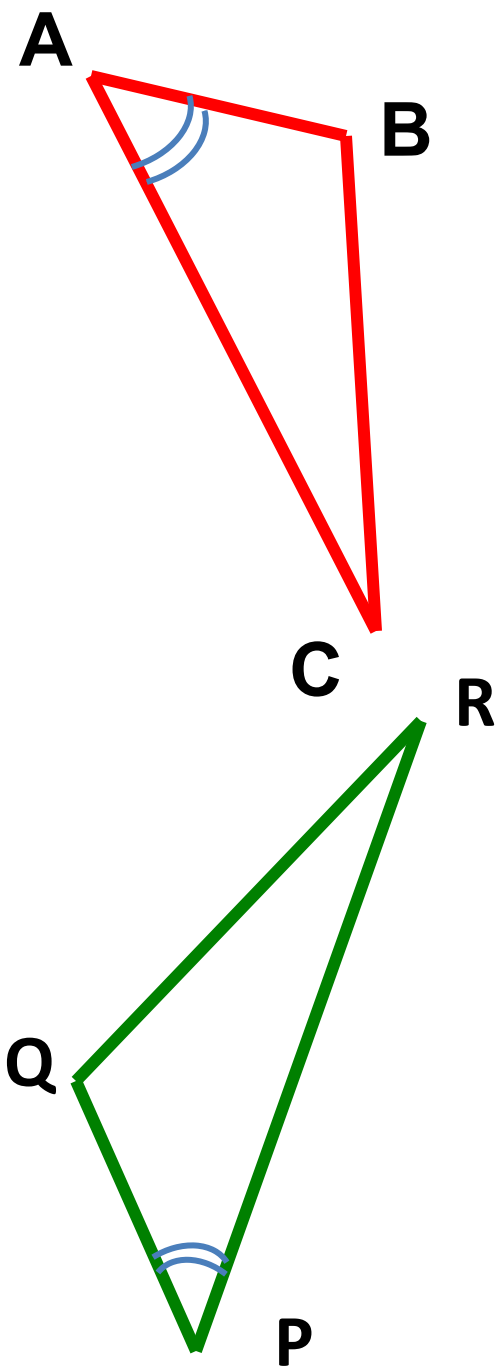

Δ QRP = Δ ABC

Это означает, что

$\angle A$ = ☐

$\angle$ ☐

$\angle B$ = ☐

$\angle$ ☐

$\angle C$ =

$\angle$

AB = ☐

BC = ☐

AC =