ПОДГОТОВКА К ГИА ПО МАТЕМАТИКЕ

ЗАДАНИЯ 10

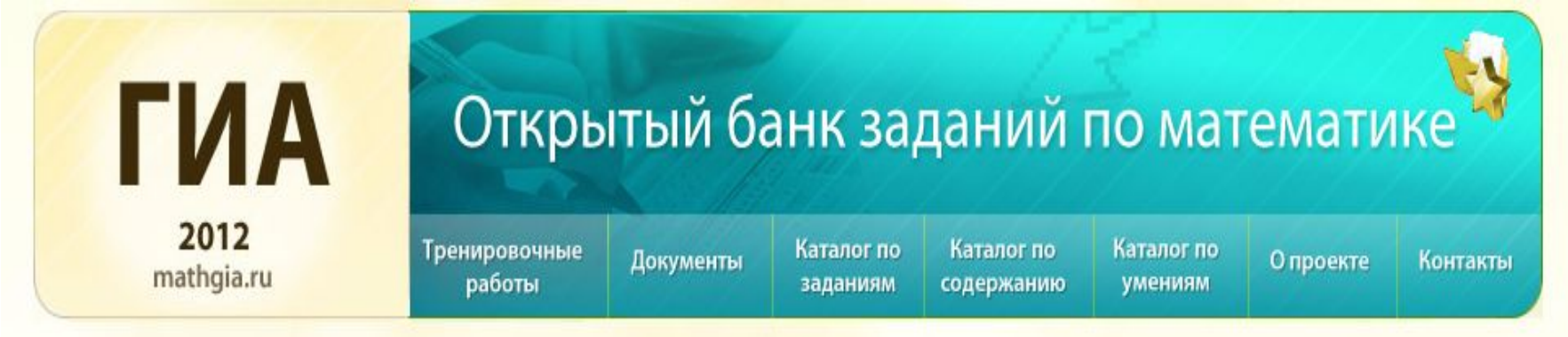

УЧИТЕЛЬ: Чернышова А.В.

ДЕМОВЕРСИЯ

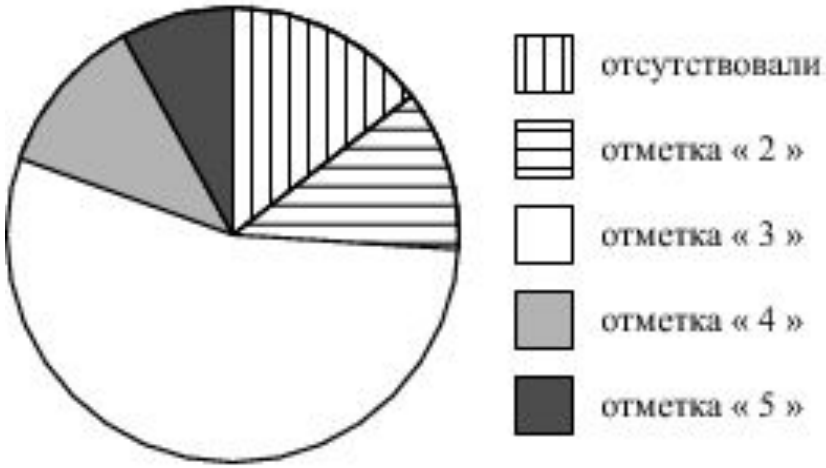

Завуч школы подвёл итоги контрольной работы по математике в 9-х классах. Результаты представлены на круговой диаграмме.

Сколько примерно учащихся получили положительную отметку «3», «4» или «5», если всего в школе 120 девятиклассников?

Варианты ответа

1. более 100 учащихся
2. около 70 учащихся
3. около 90 учащихся
4. менее 60 учащихся

№ 206046

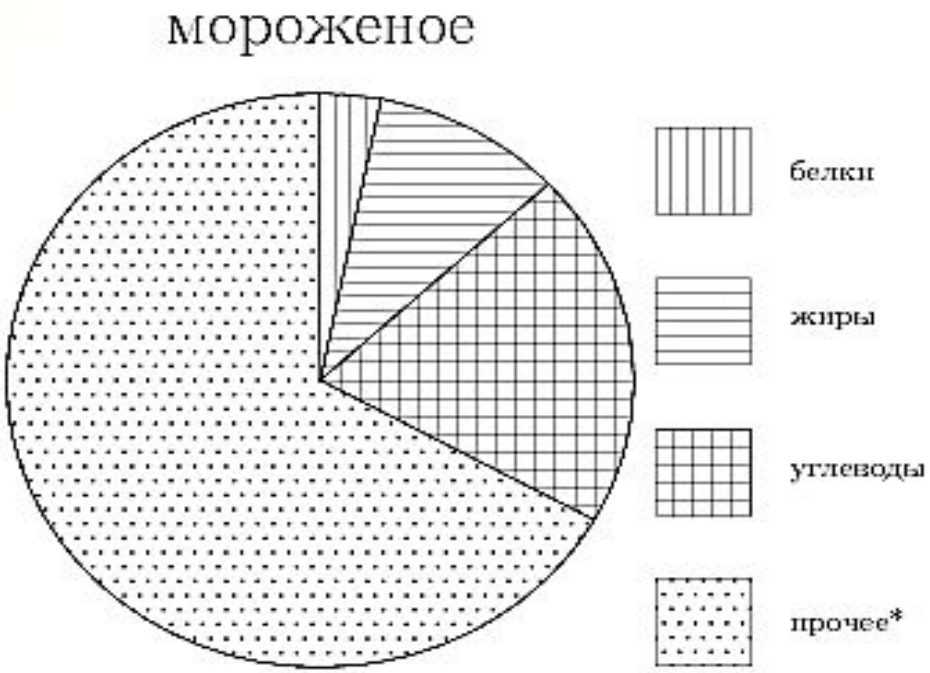

На диаграмме показано содержание питательных веществ в сливочном мороженом. Определите по диаграмме, содержание каких веществ преобладает.

*-к прочему относятся вода, витамины и минеральные вещества.

Варианты ответа

1.	2.	3.	4.
жиры	белки	углеводы	прочее

№ 206048

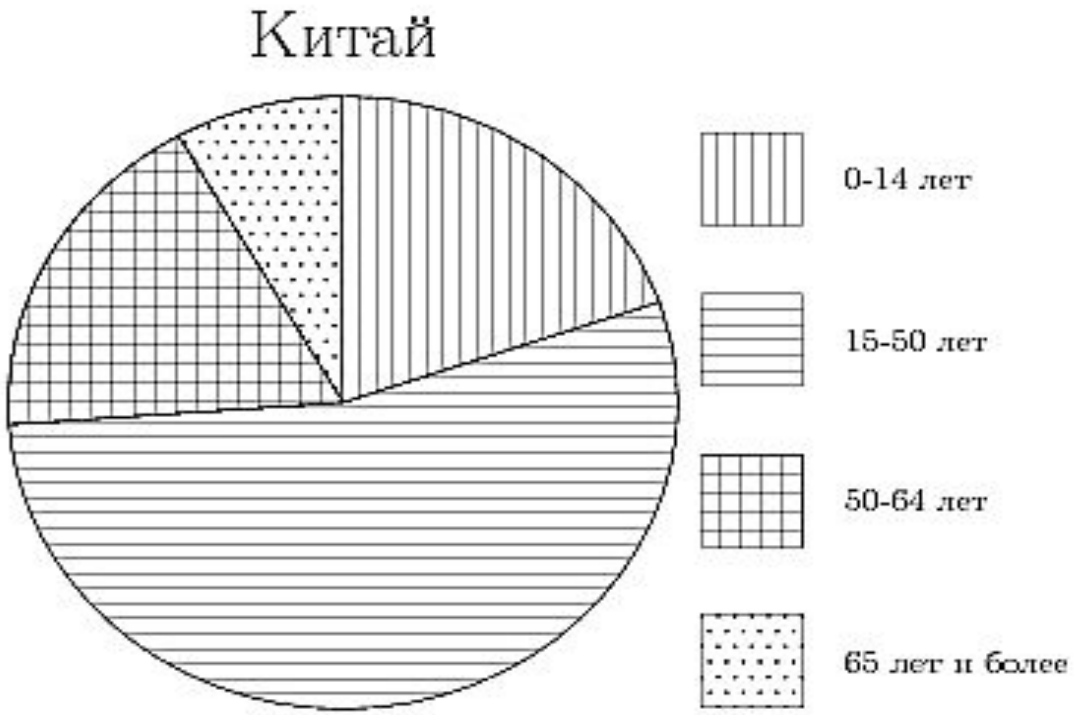

На диаграмме показан возрастной состав населения Китая. Определите по диаграмме, население какого возраста составляет более 50% от всего.

Варианты ответа

1.	2.	3.	4.
0-14 лет	15-50 лет	51-64 лет	65 и более

№ 206050

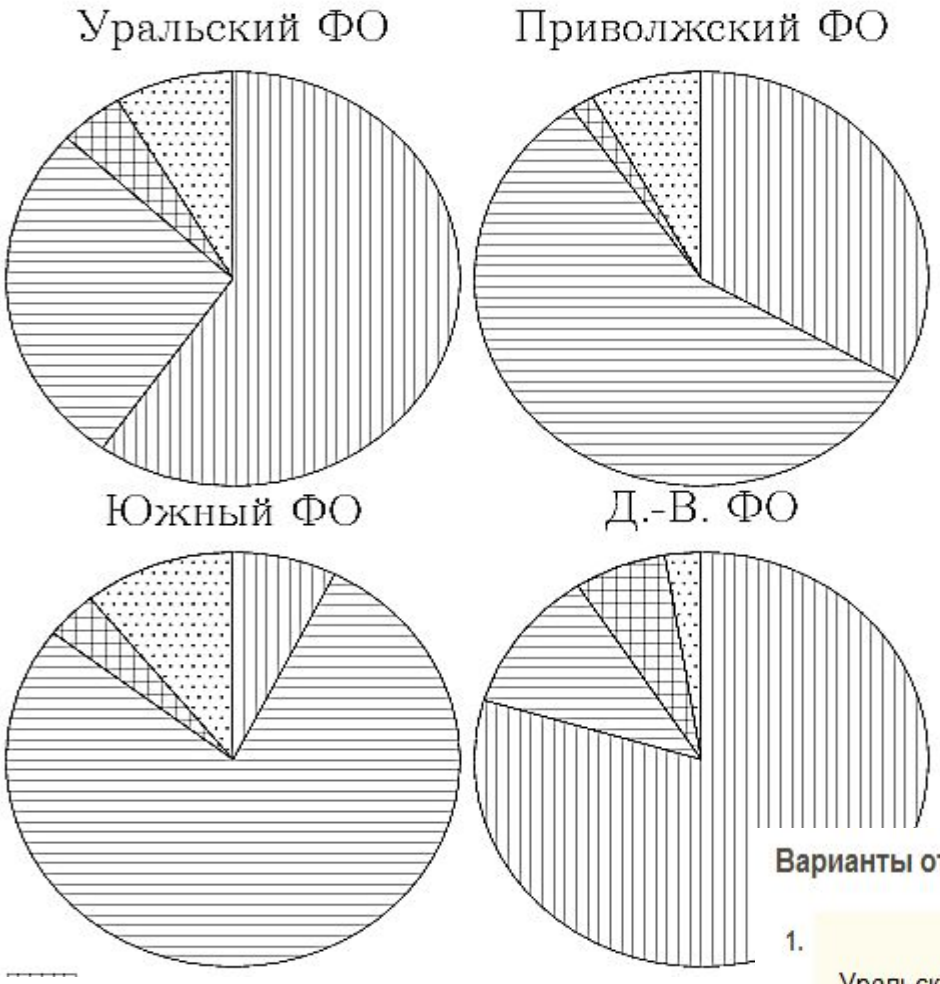

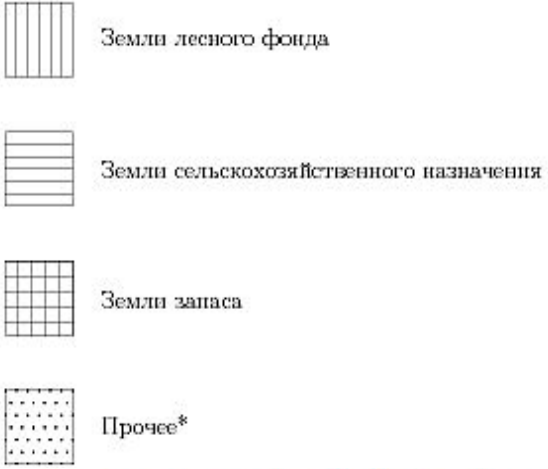

На диаграмме показано распределение земель Уральского, Приволжского, Южного и Дальневосточного Федеральных округов по категориям. Определите по диаграмме, в каком округе доля земель сельскохозяйственного назначения наименьшая.

*прочее — это земли поселений; земли промышленности и иного специального назначения; земли особо охраняемых территорий и объектов.

Варианты ответа

1. Уральский ФО
2. Приволжский ФО
3. Южный ФО
4. Дальневосточный ФО

№ 206051

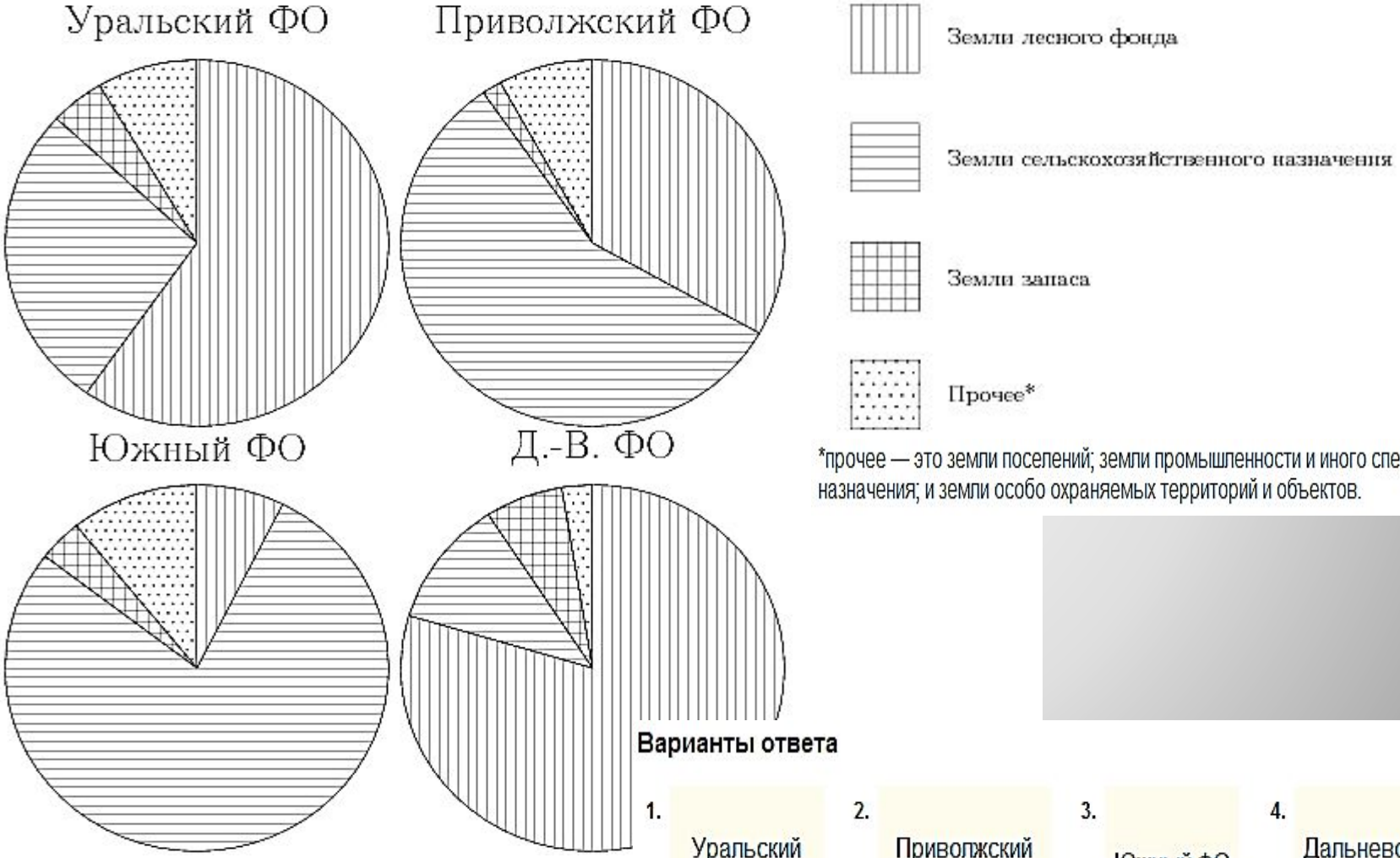

На диаграмме показано распределения земель Уральского, Приволжского, Южного и Дальневосточного Федеральных округов по категориям. Определите по диаграмме, в каком округе доля земель лесного фонда превышает 70%.

*прочее — это земли поселений; земли промышленности и иного специального назначения; и земли особо охраняемых территорий и объектов.

Варианты ответа

1. Уральский ФО
2. Приволжский ФО
3. Южный ФО
4. Дальневосточный ФО

АНАЛОГИЧНЫЕ ЗАДАНИЯ № 206063

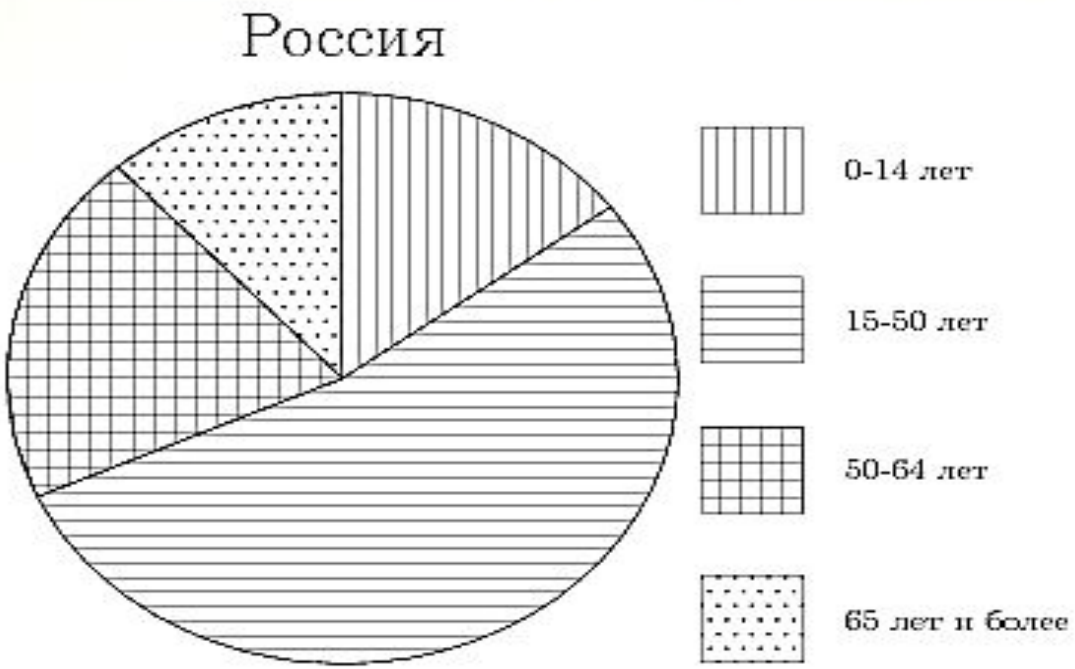

На диаграмме показан возрастной состав населения России. Определите по диаграмме, население какого возраста преобладает.

Варианты ответа

1.	2.	3.	4.
0-14 лет	15-50 лет	51-64 лет	65 лет и более

№ 206055

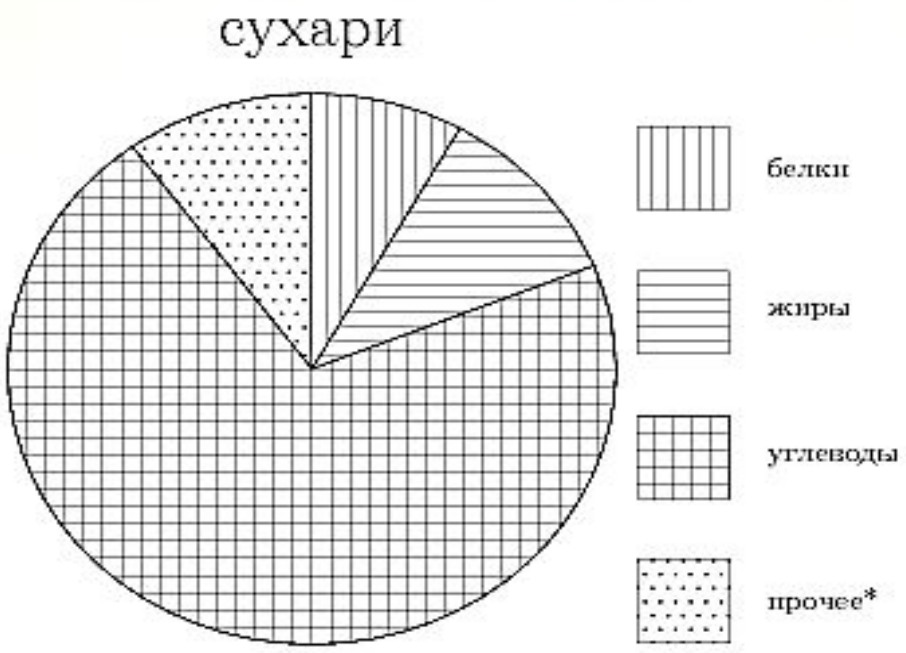

На диаграмме показано содержание питательных веществ в сливочных сухарях. Определите по диаграмме, содержание каких веществ преобладает.

*-к прочему относятся вода, витамины и минеральные вещества.

Варианты ответа

1. жиры
2. белки
3. углеводы
4. прочее

№ 206137

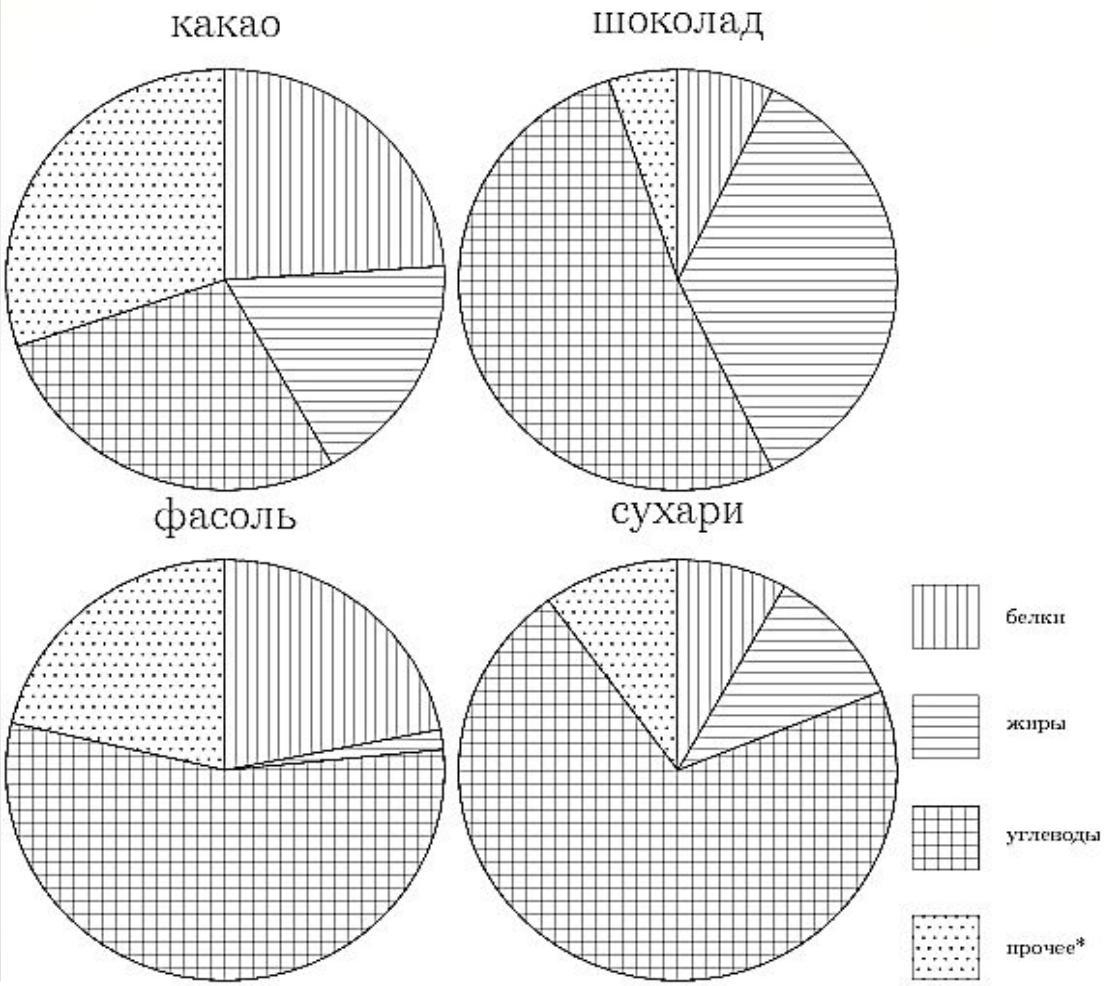

На диаграмме показано содержание питательных веществ в какао, молочном шоколаде, фасоли и сливочных сухарях. Определите по диаграмме, в каком продукте содержание углеводов наименьшее.

*-к прочему относятся вода, витамины и минеральные вещества.

Варианты ответа

1. какао
2. шоколад
3. фасоль
4. сухари

№ 206145

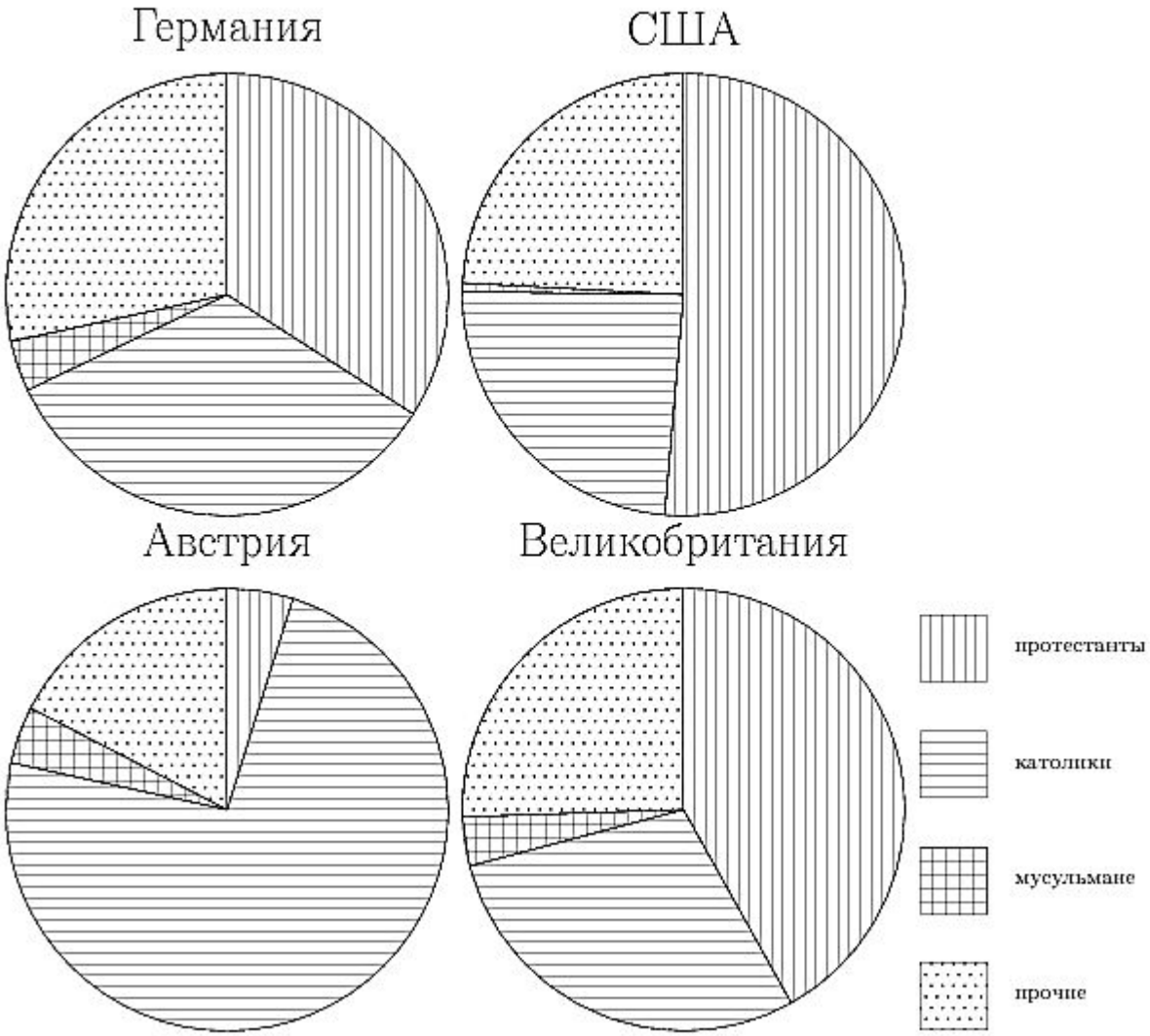

На диаграмме показаны религиозные составы населения Германии, США, Австрии и Великобритании. Определите по диаграмме, в какой стране доля протестантов наименьшая.

Варианты ответа

1. Германия
2. США
3. Австрия
4. Великобритания

№ 206155

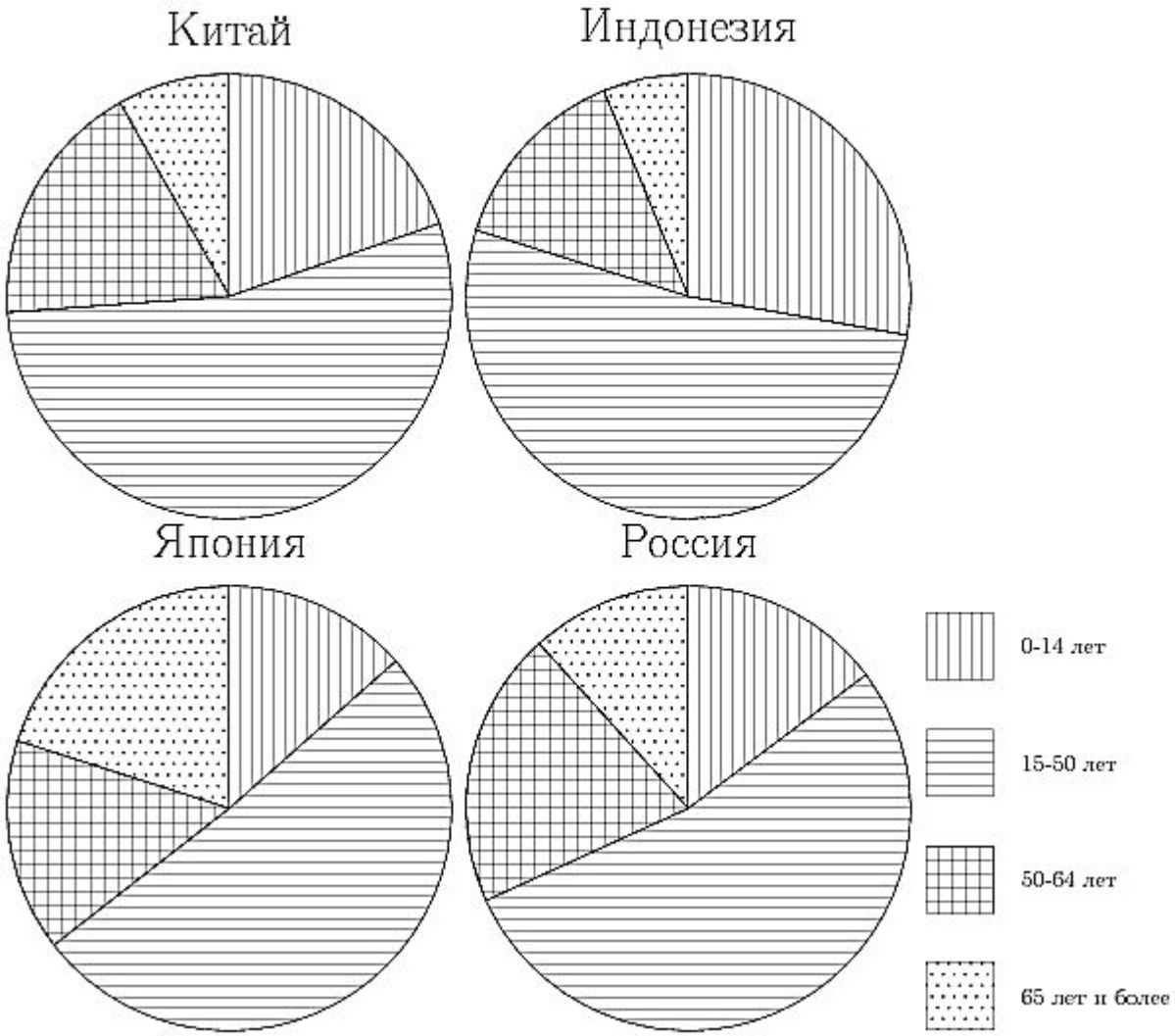

На диаграммах показаны возрастные составы населения Китая, Индонезии, Японии и России. Определите по диаграмме, в какой из стран доля населения 15-50 лет наименьшая.

Варианты ответа

1. Китай
2. Индонезия
3. Япония
4. Россия