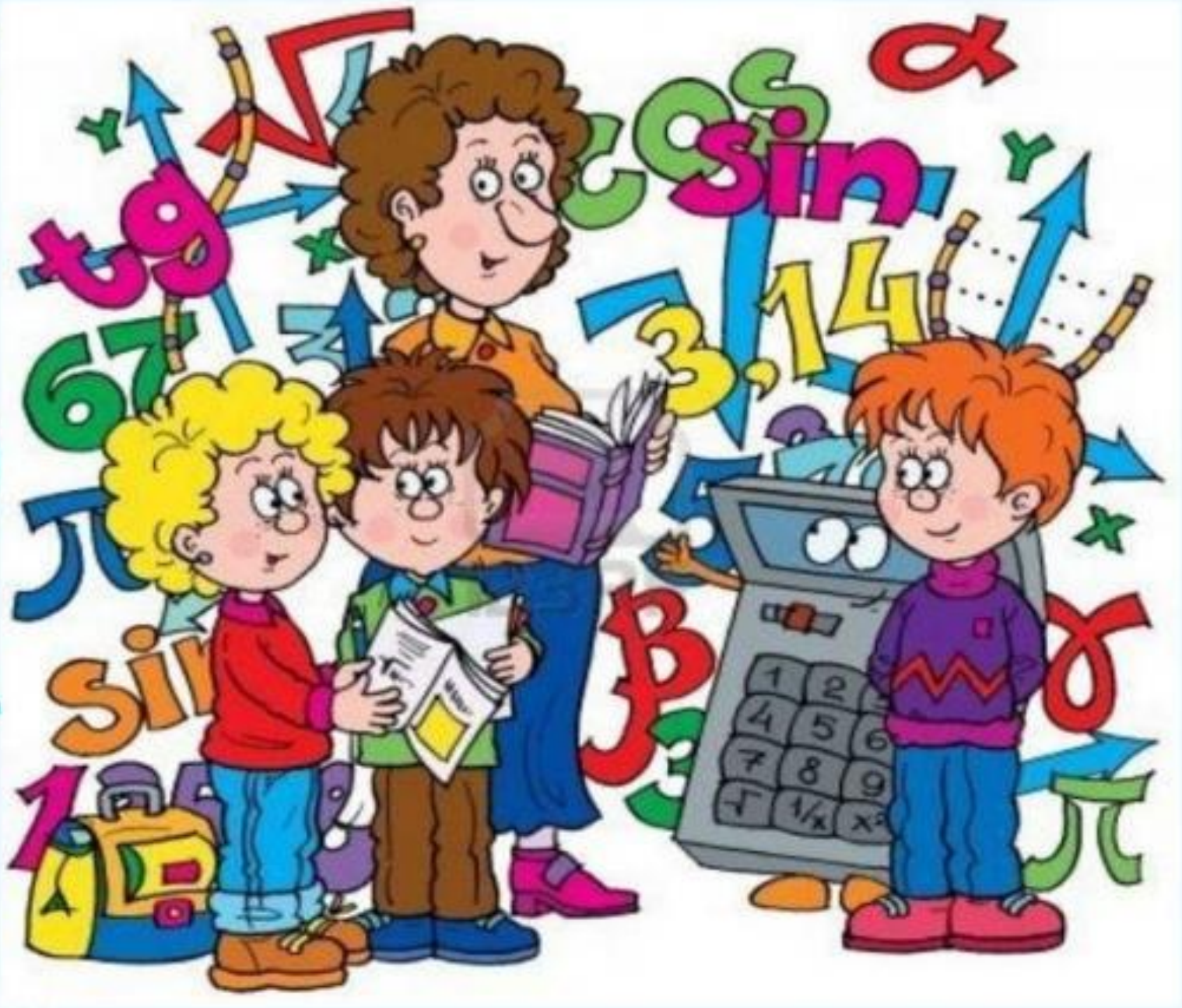

ladafo.ru

Конкурс «Цветик-семицветик»

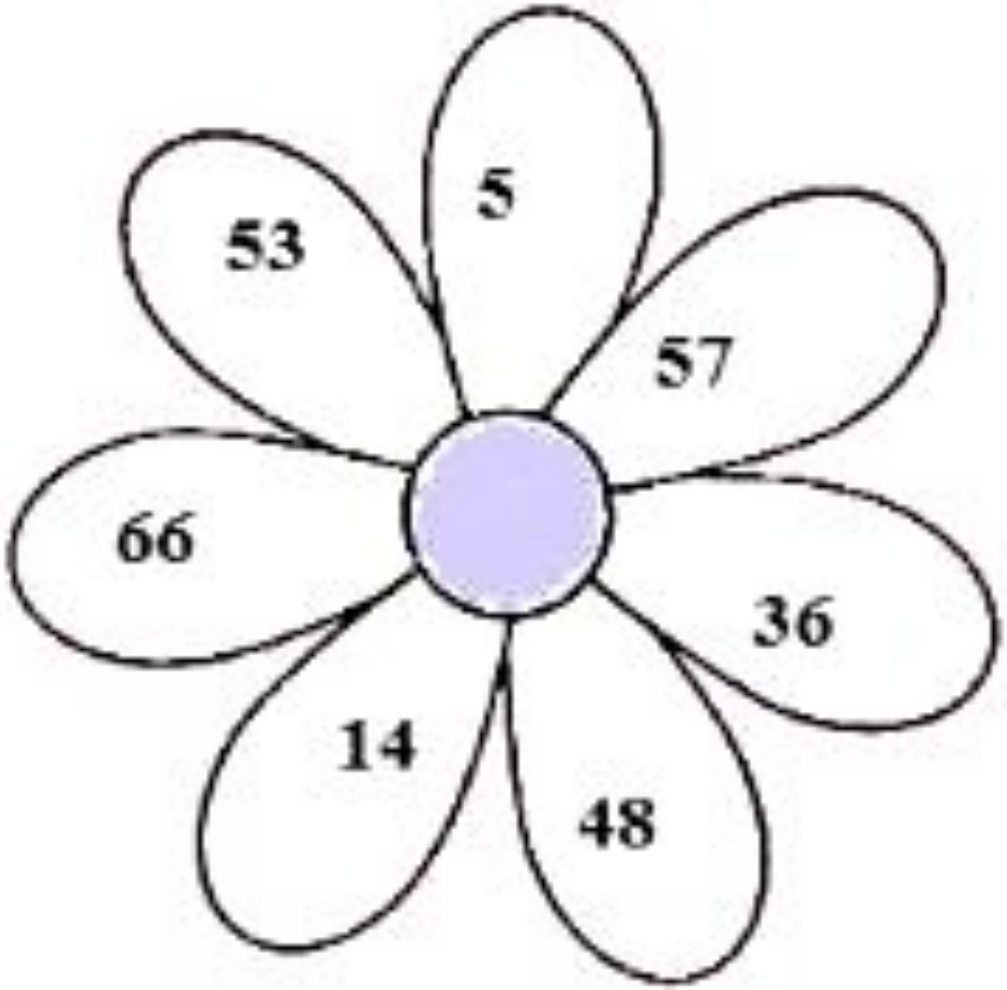

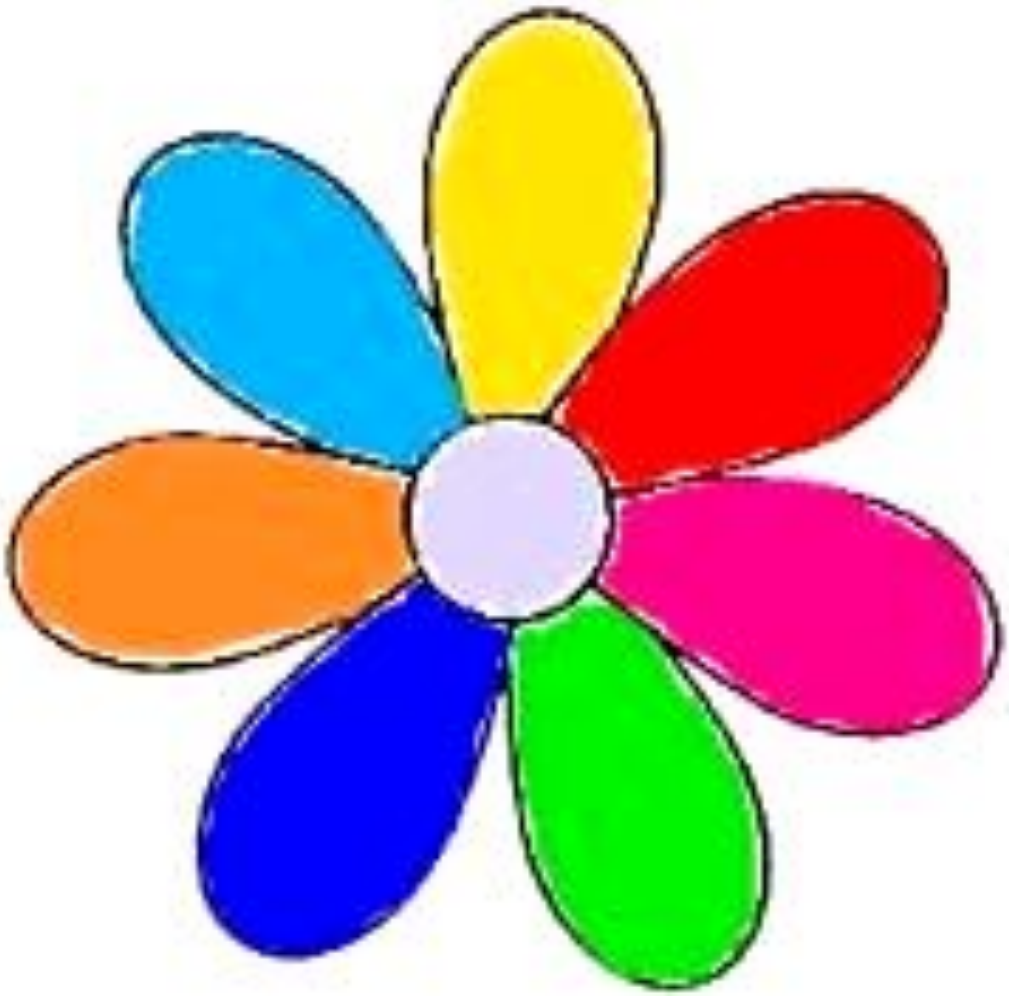

«Кто быстрее»

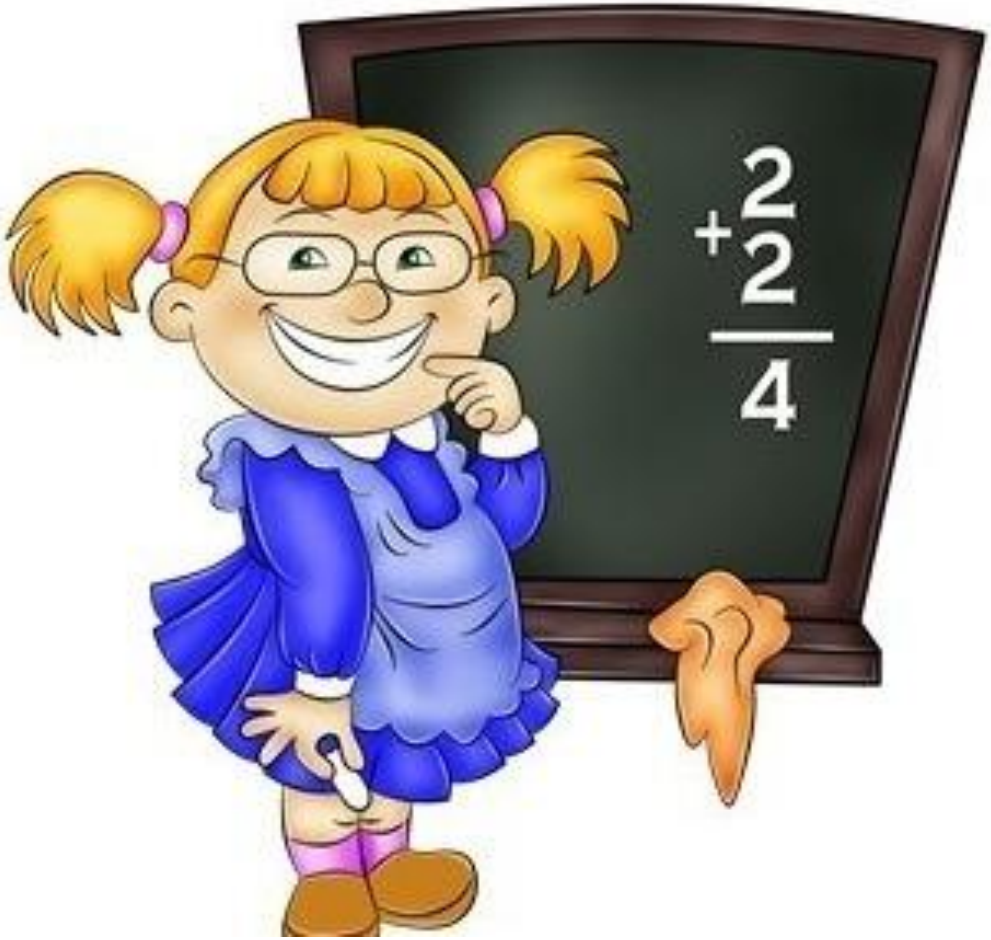

«Ребусы»

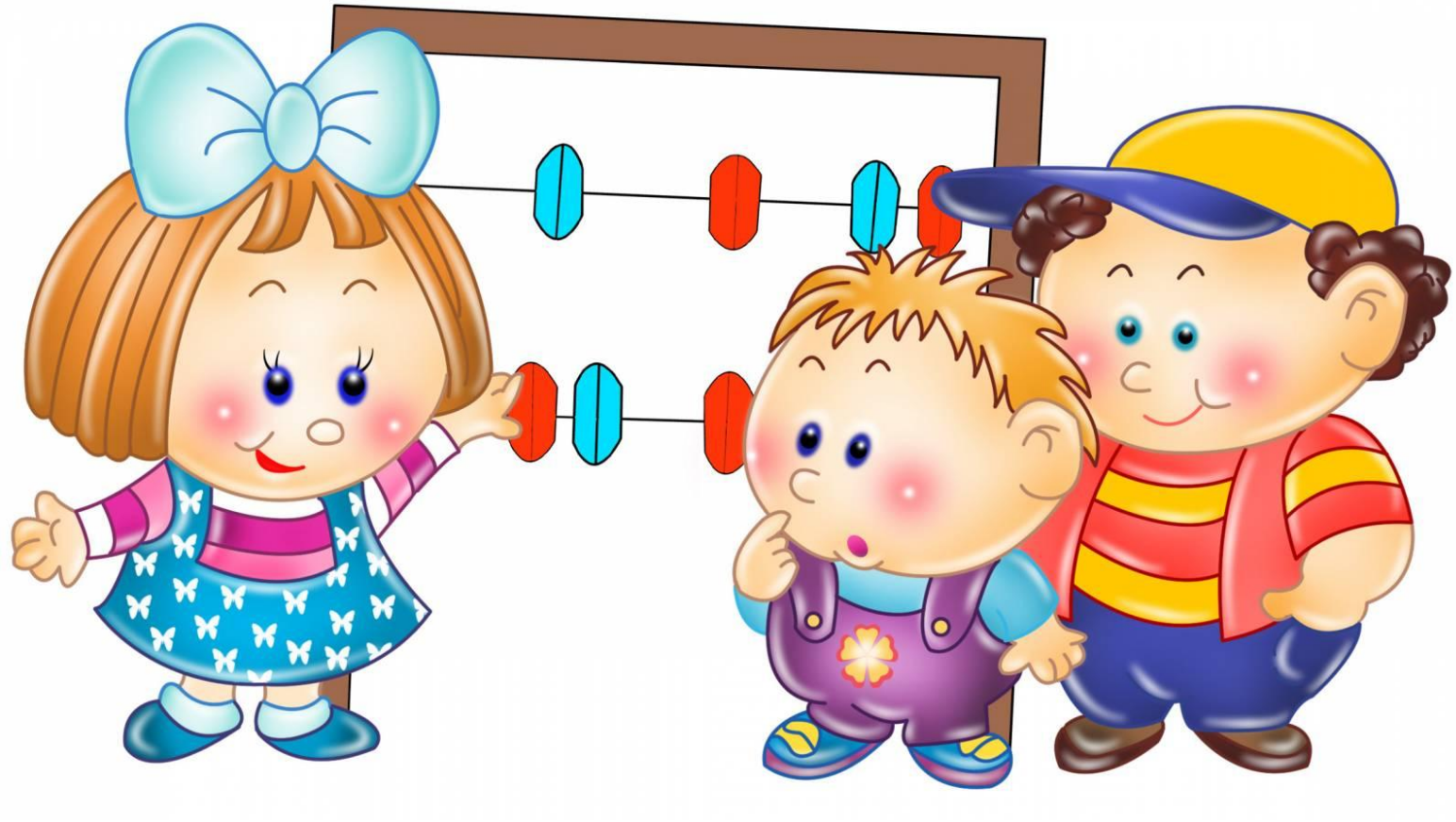

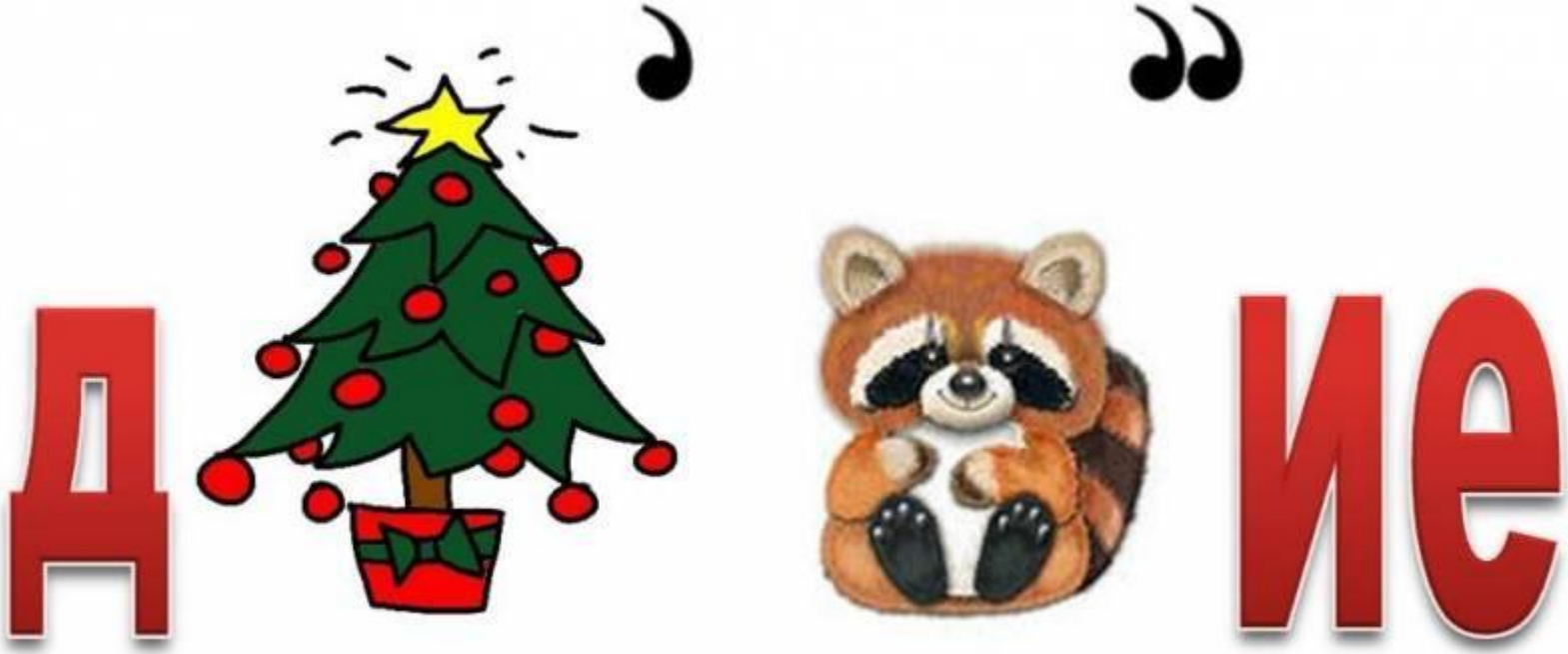

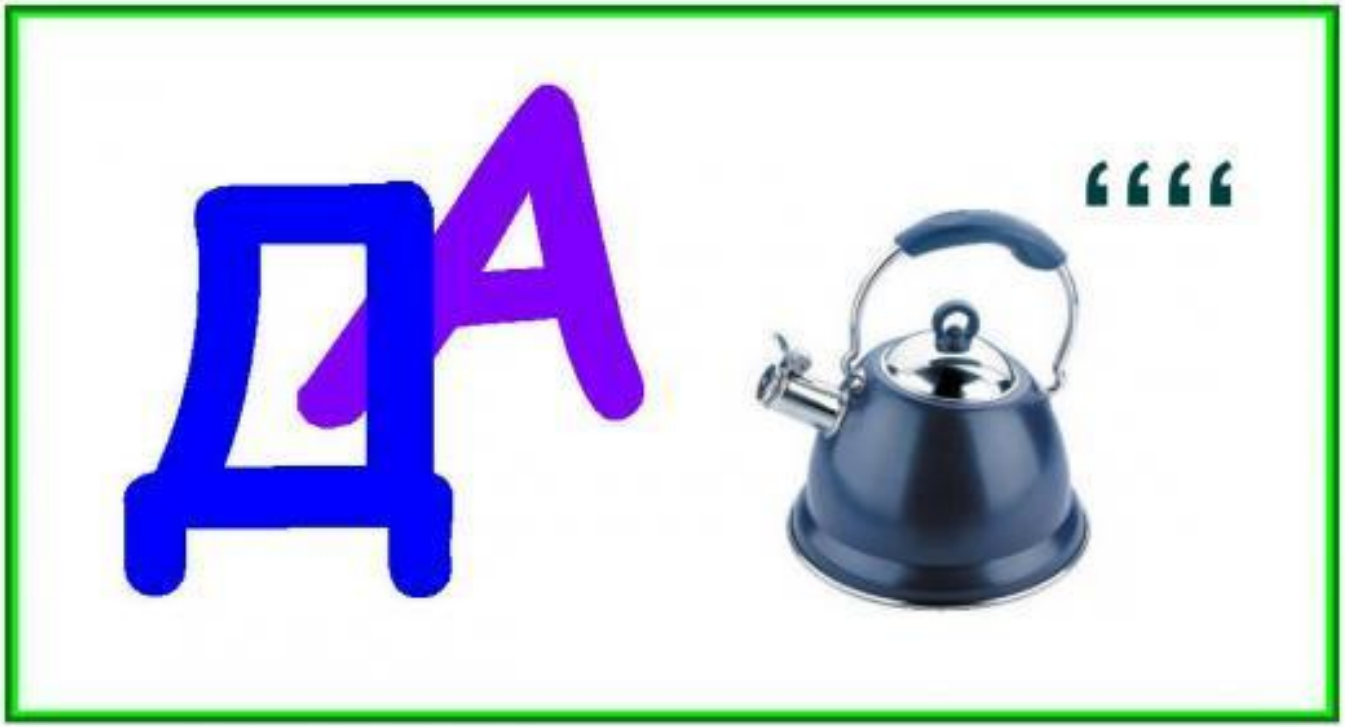

Д
ие

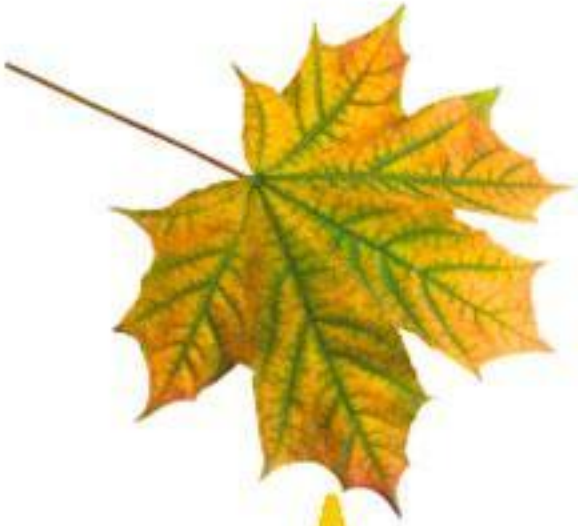

ДА
“”“”

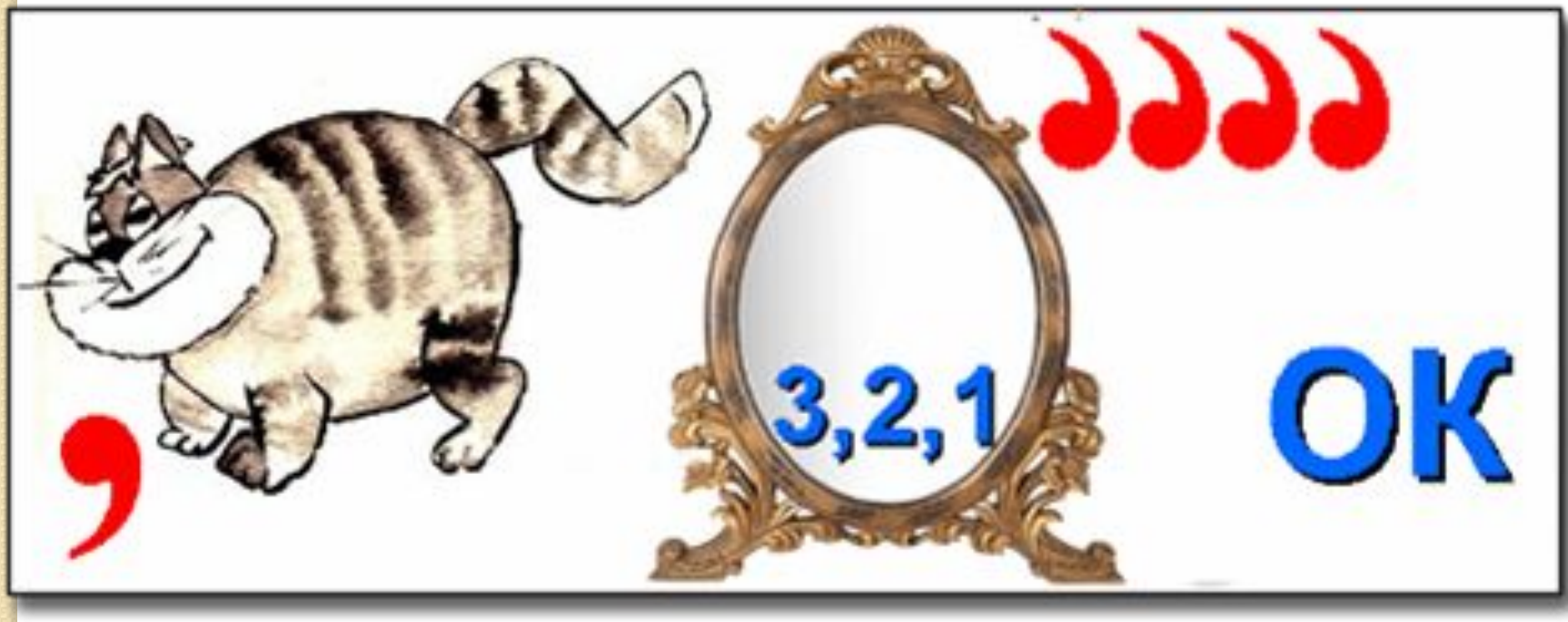

+ ик

и = а

3,2,1
OK

T

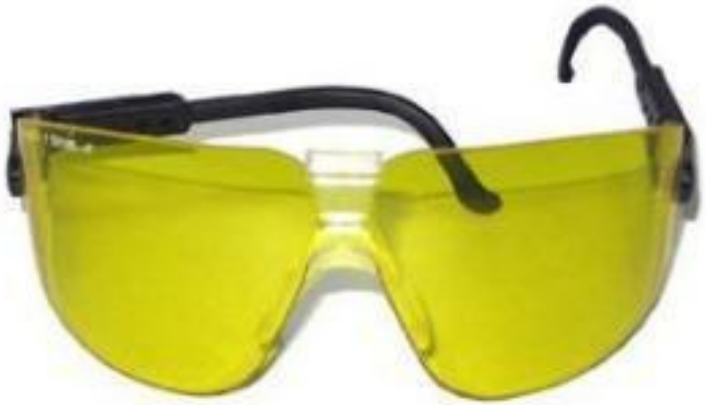

4=A

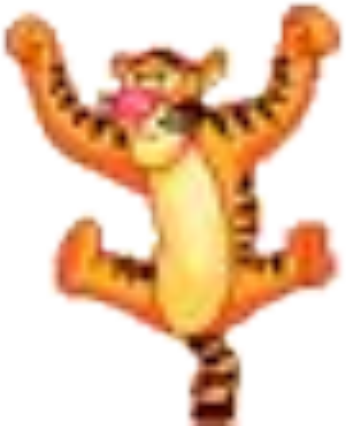

Физкультминутка

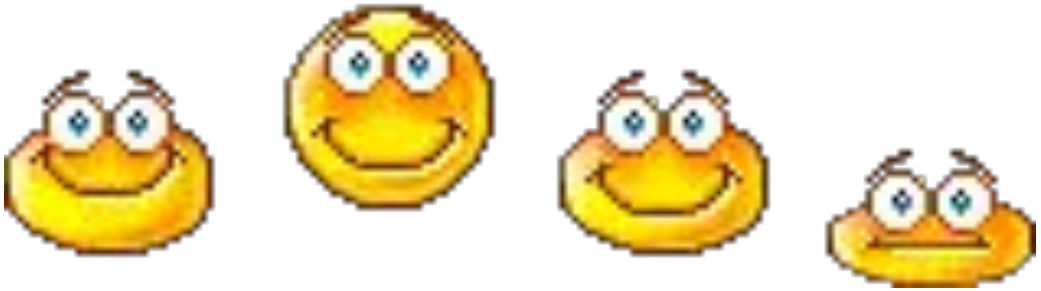

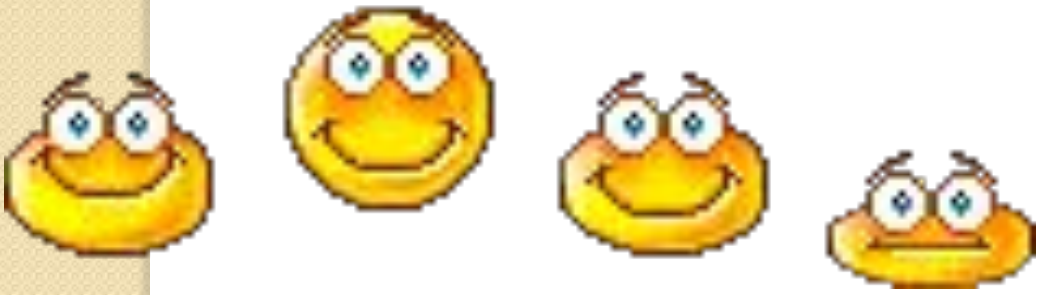

«Математические загадки»

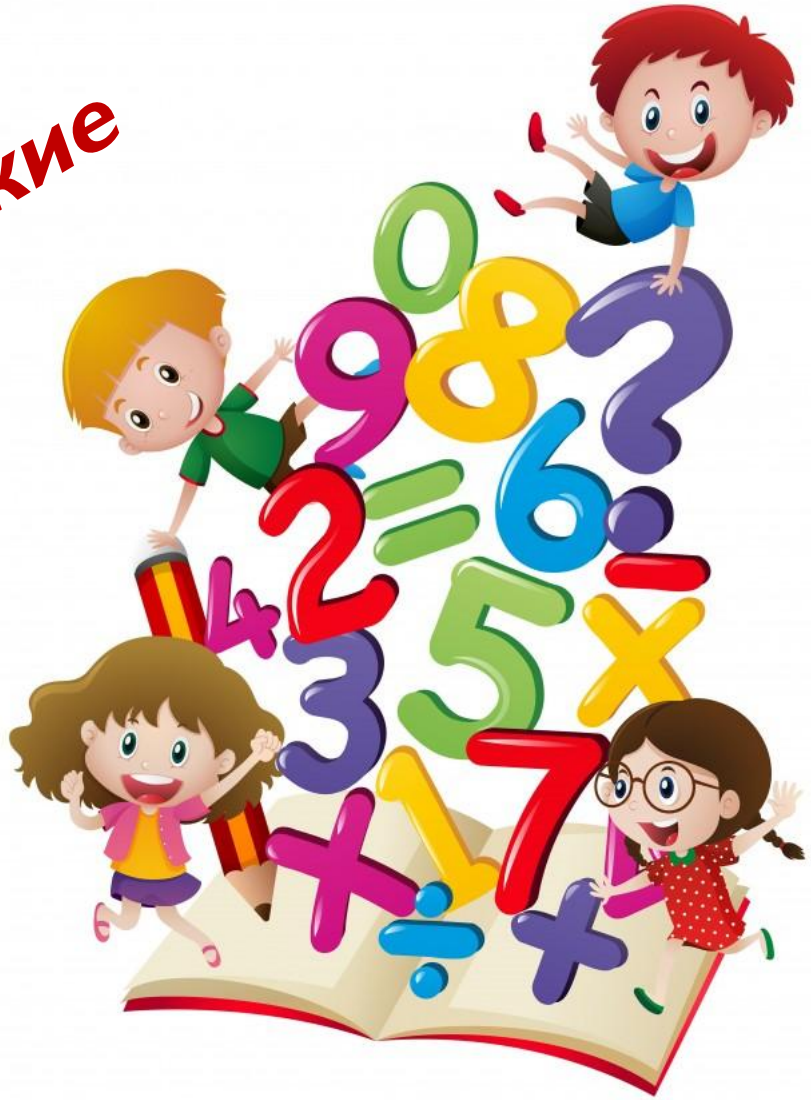

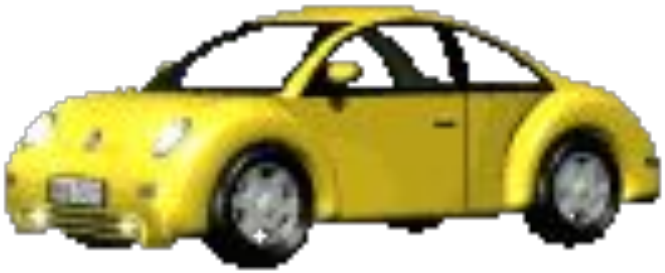

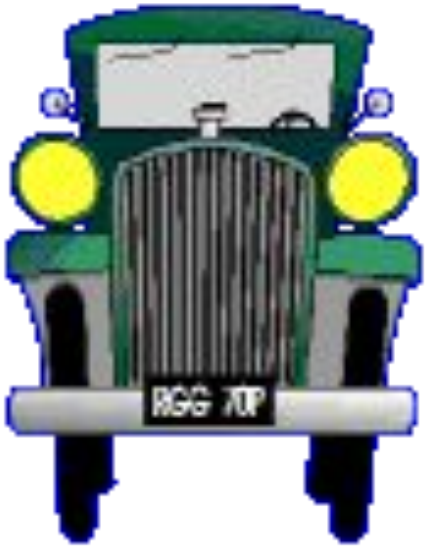

Два автомобиля ехали по шоссе и проехали 120 км. Сколько километров проехал каждый автомобиль?

Один ученик писал о себе: «... Пальцев у меня двадцать пять на одной руке, столько же на второй, на ногах десять ...» Почему он такой уродливый?

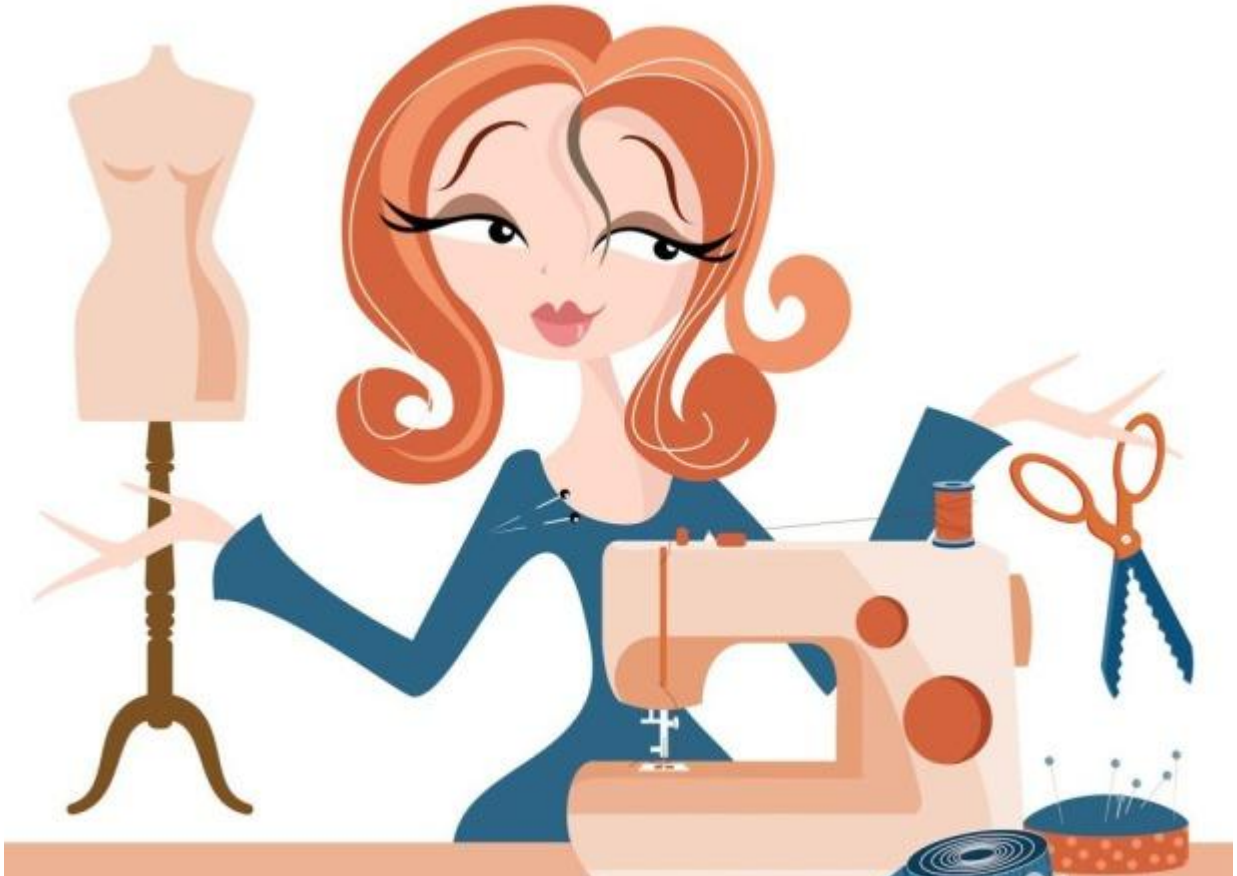

Швея имеет кусок сукна 18 м и каждый день отрезает по 3 м. На какой день она

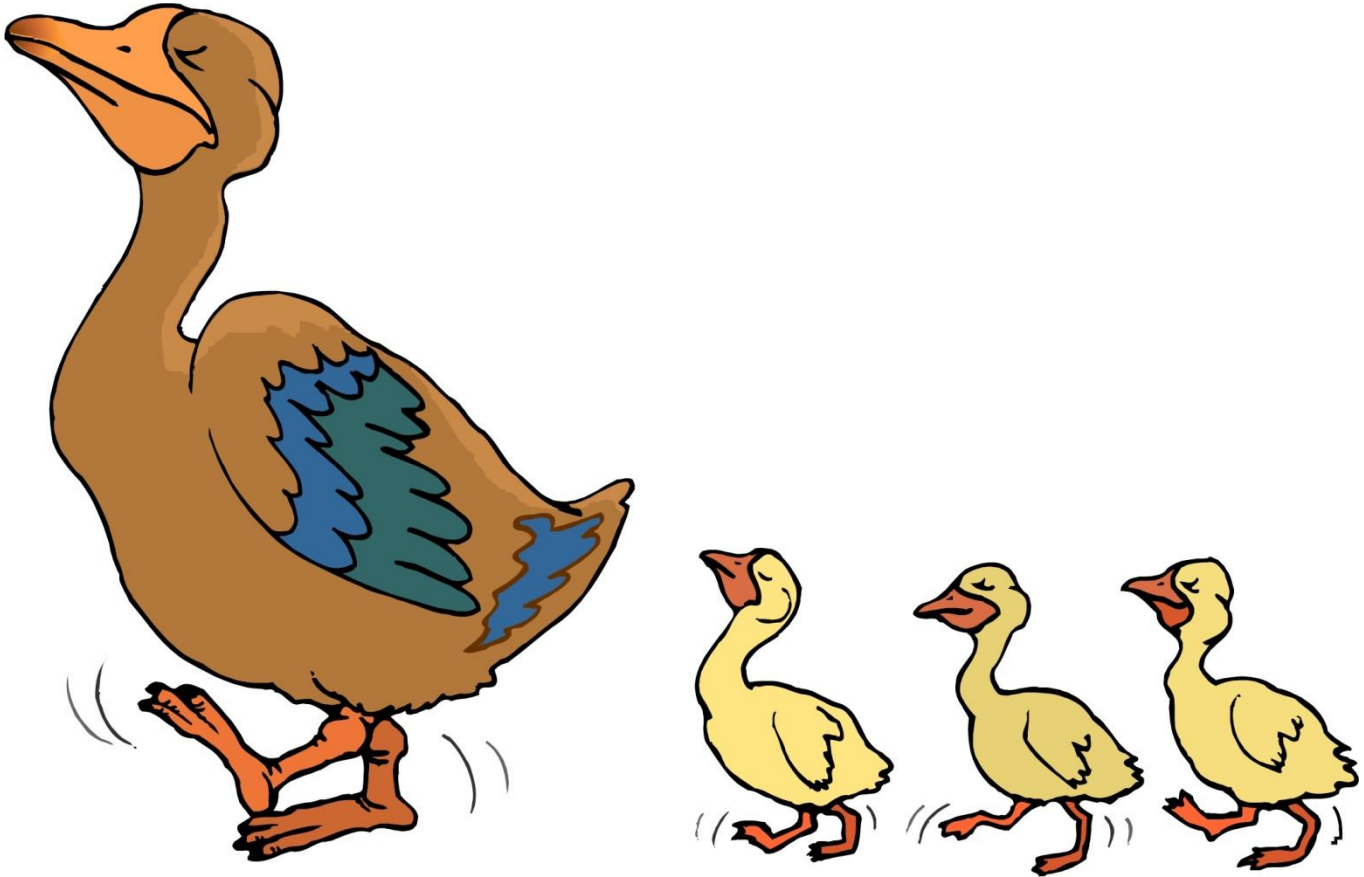

Летела группа уток. Одна впереди, две позади, одна сзади и две спереди, одна между двумя и три в ряд.

Математический кроссворд

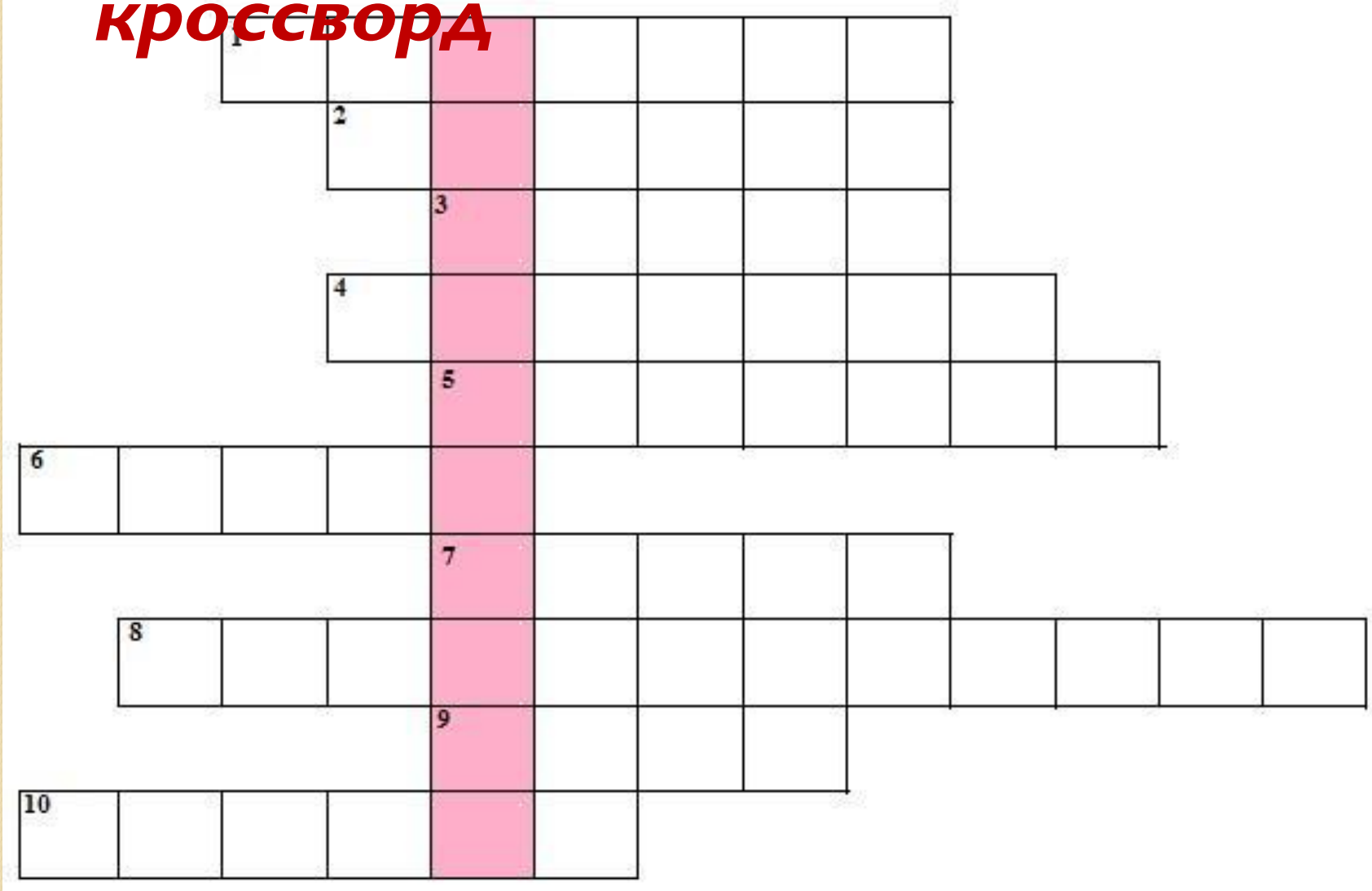

1. Геометрическая фигура, состоящая из отрезков, последовательно соединенных своими концами.
2. Прямая линия, соединяющая центр с любой точкой окружности.
3. Мера веса в метрической системе, равная 1000 кг.
4. Арифметическое действие, по которому узнаётся, сколько раз одно число содержится в другом.
5. Число, равное тысяче тысяч.
6. Результат сложения.
7. Простейшая геометрическая фигура, имеющая нуль измерений.
8. Число, полученное в результате умножения.
9. Часть плоскости, ограниченная окружностью.
10. Простейшая геометрическая фигура, которая не имеет ни начала, ни конца.

ОТВЕТЫ:

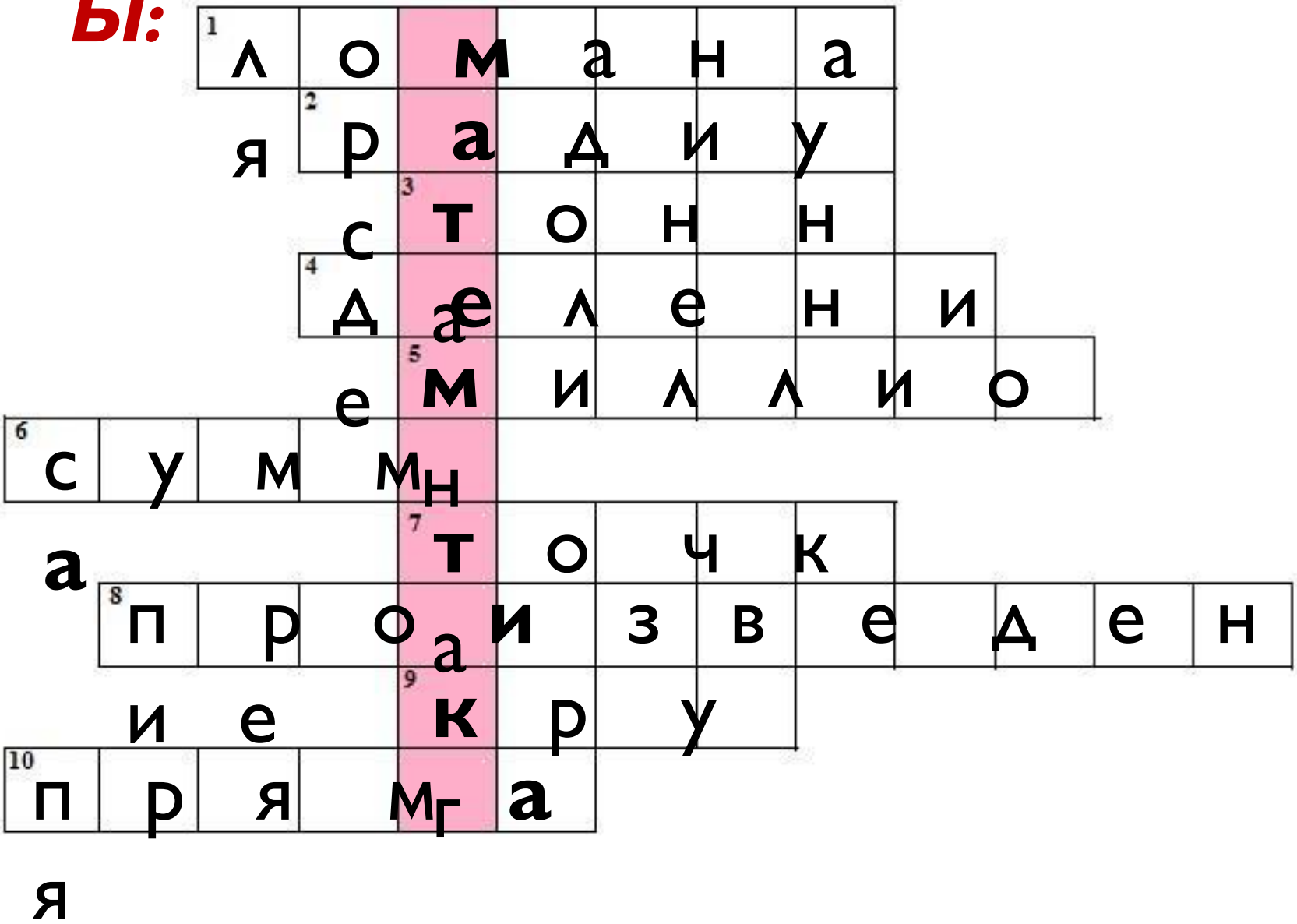
1 ломана
2 радиус
3 тонна
4 деление
5 миллиона
6 сумма
7 точка
8 произведение
9 кругая
10 прямая

«Художники»

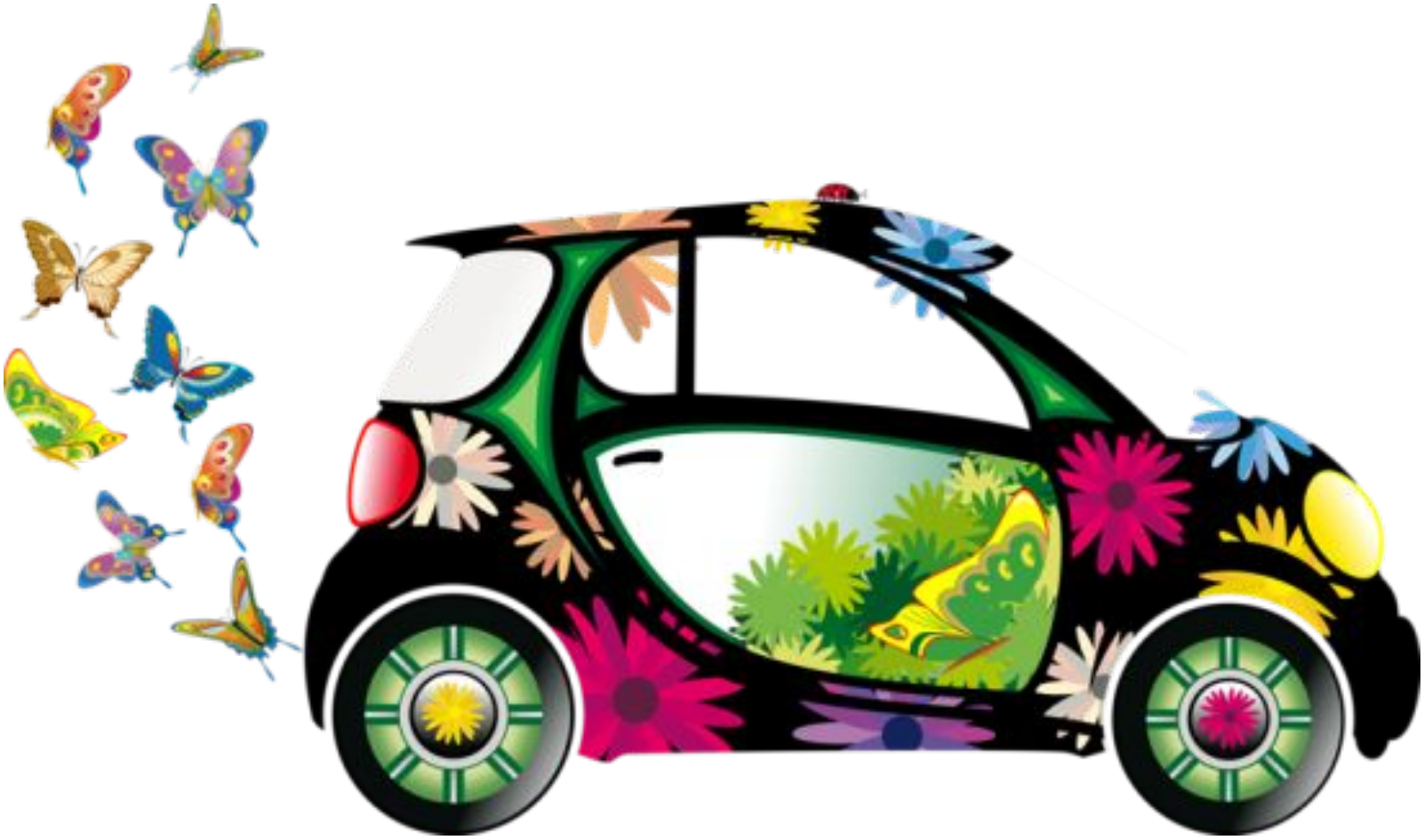

Подведение итогов

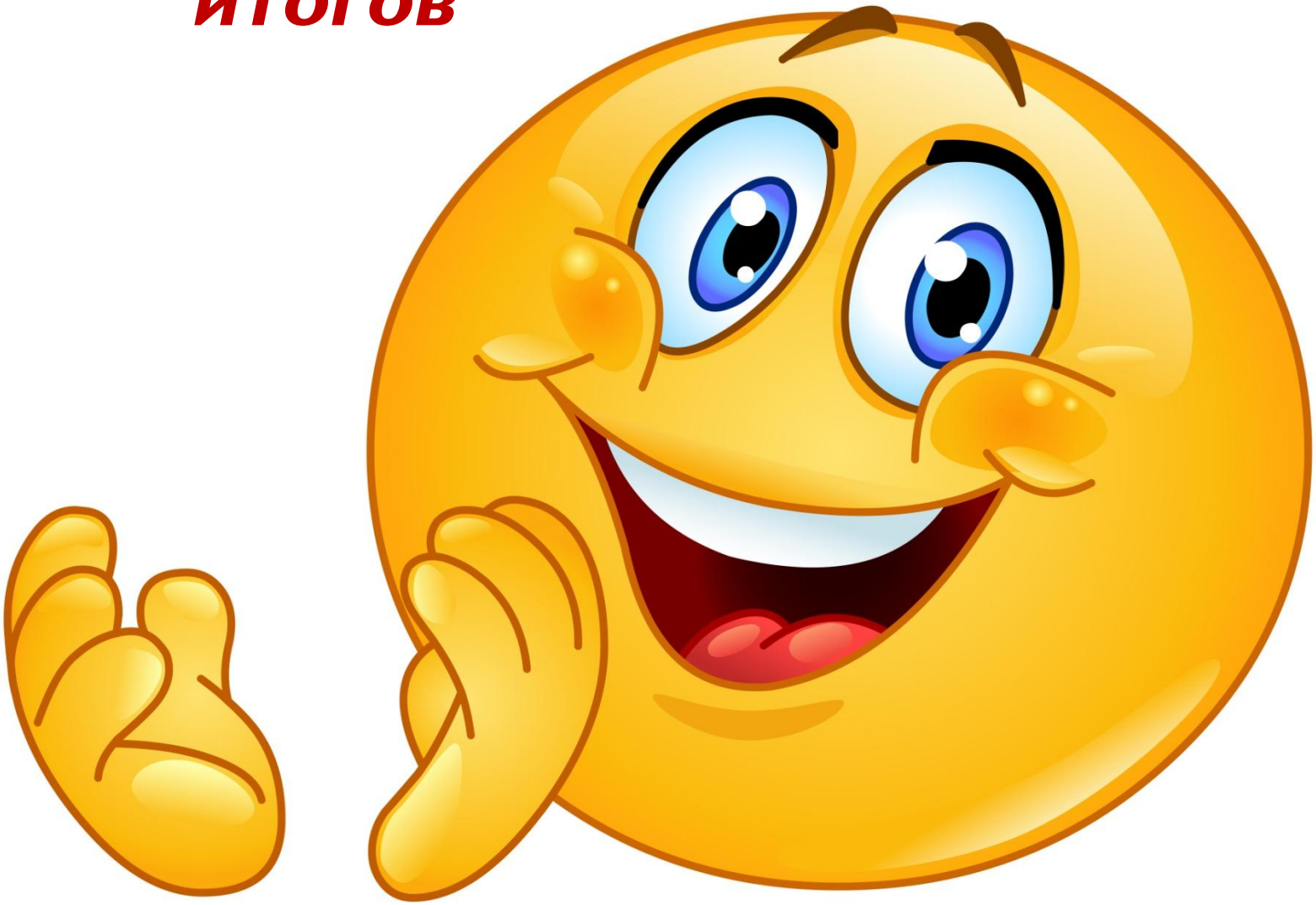

Спасибо з участие

☺

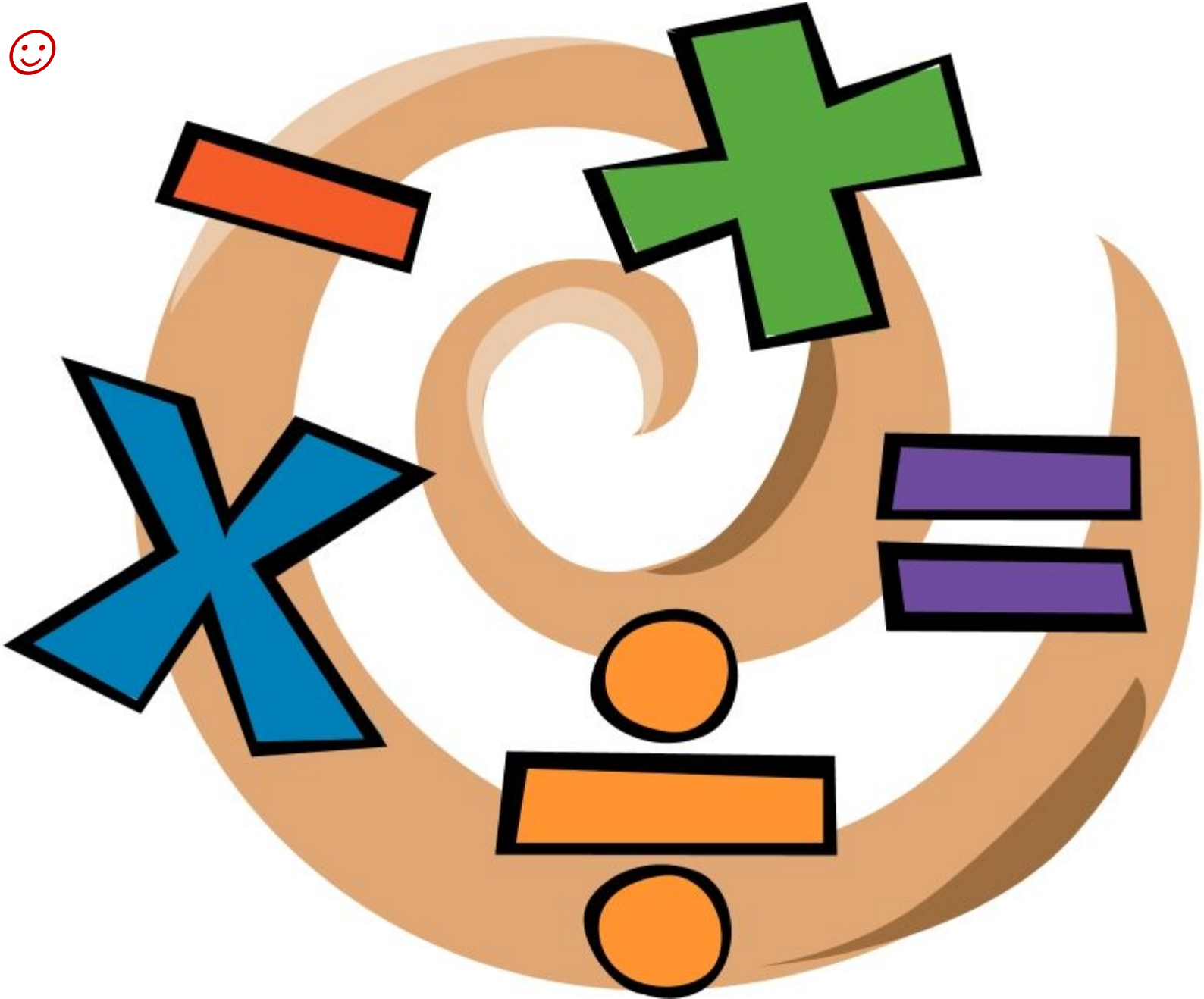