«Шагаем» по линейке

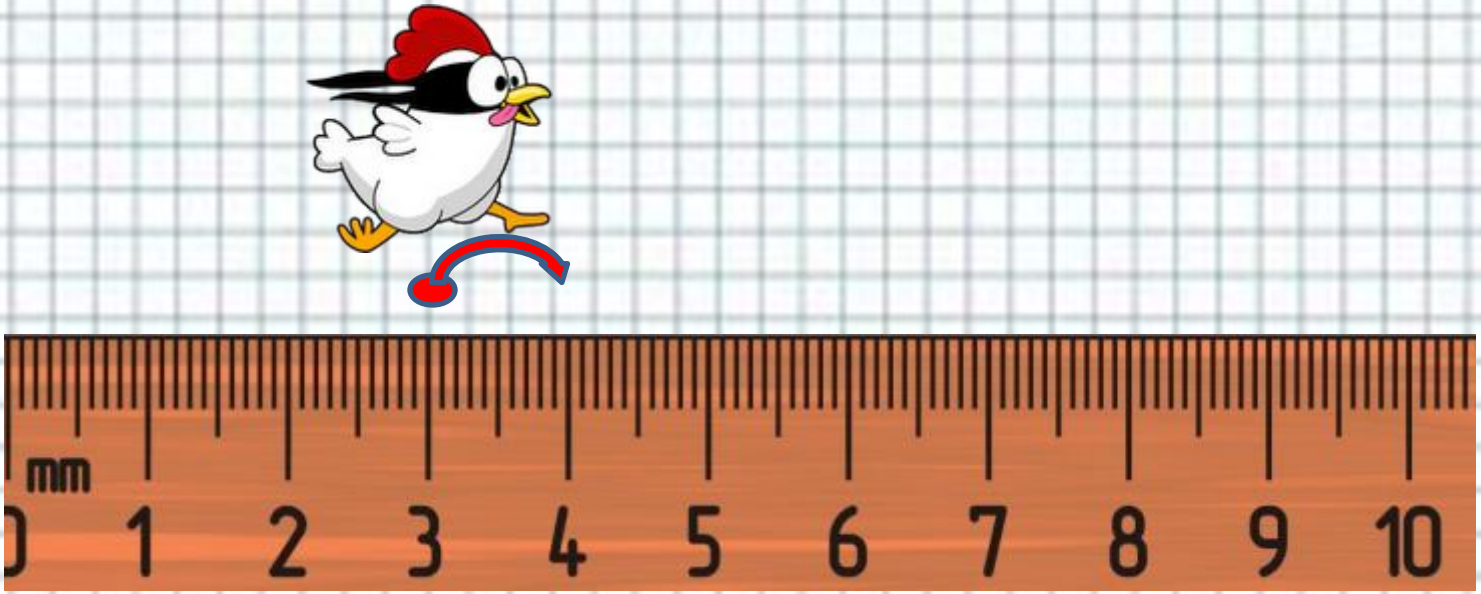

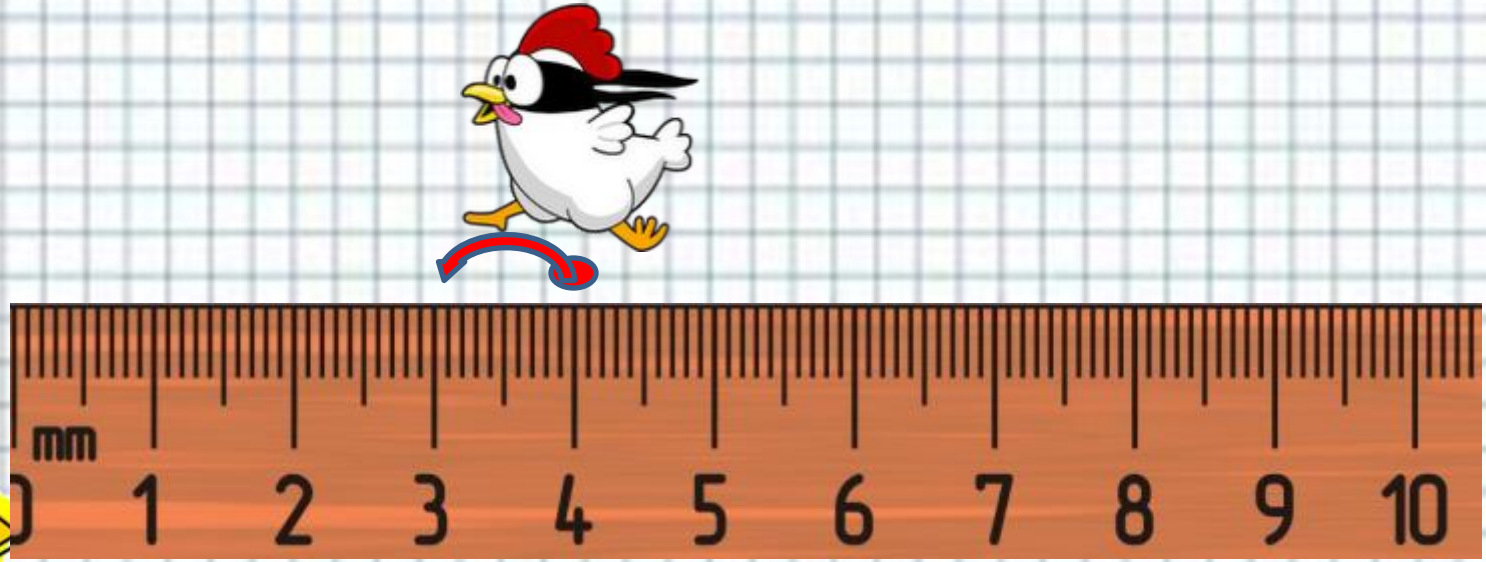

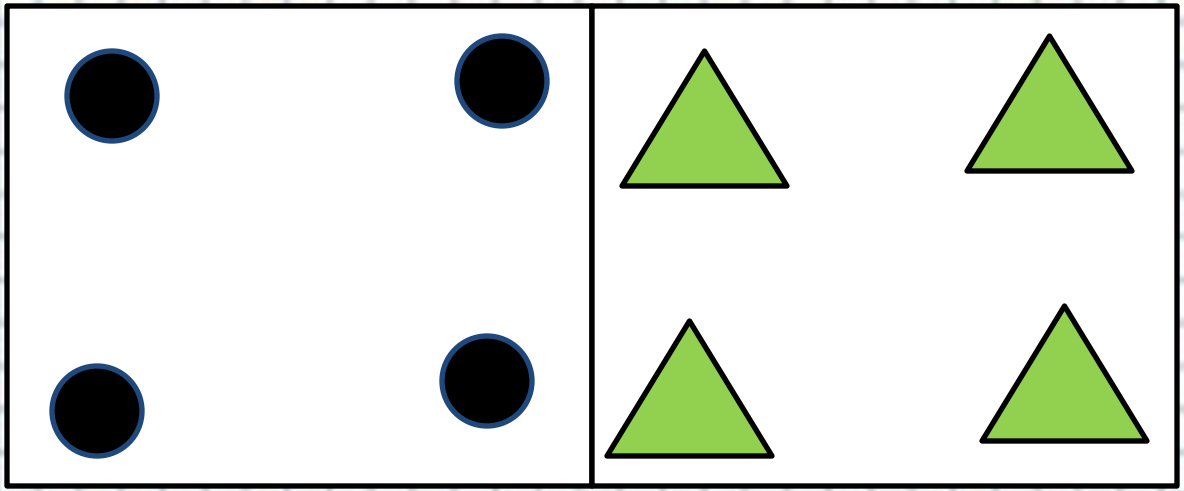

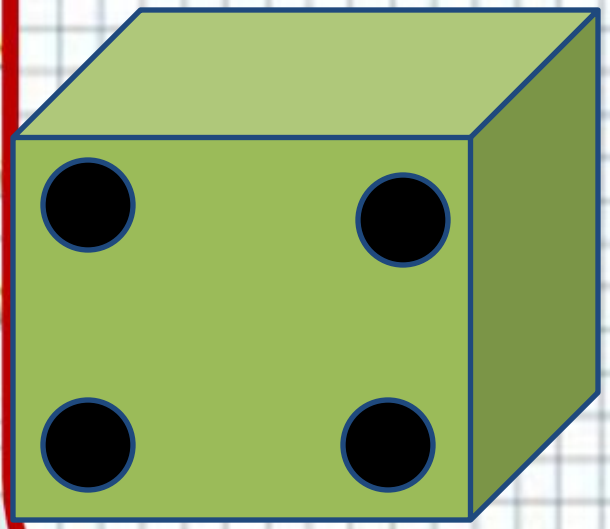

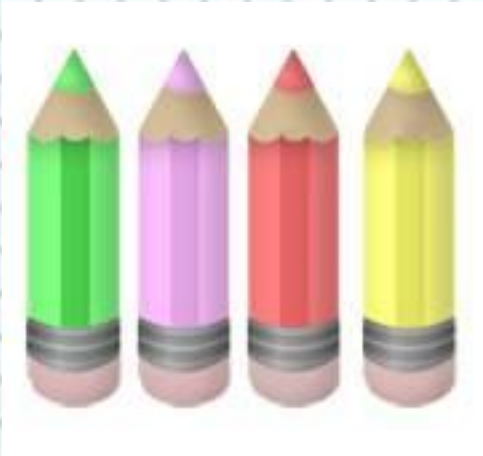

4

1	2	3	4	5	6	7	8	9	10

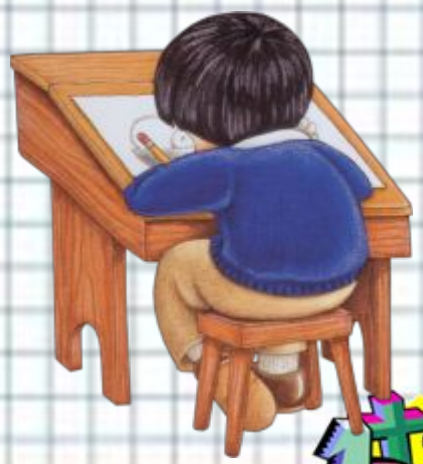

предыдущее

последующее

Найдите картинку соответствующую числу

4

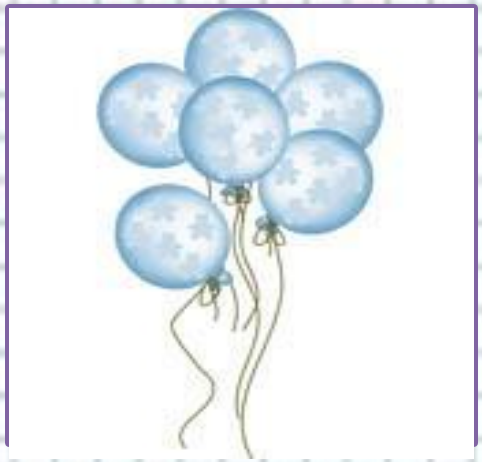

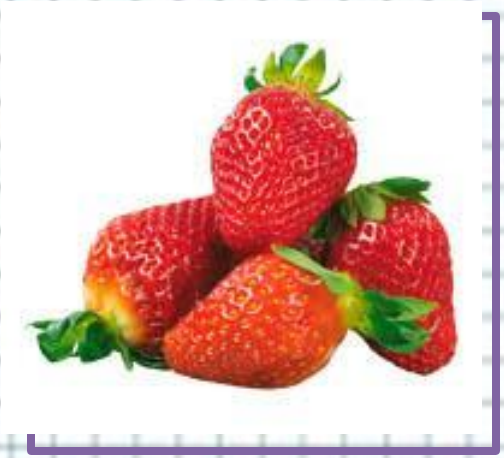

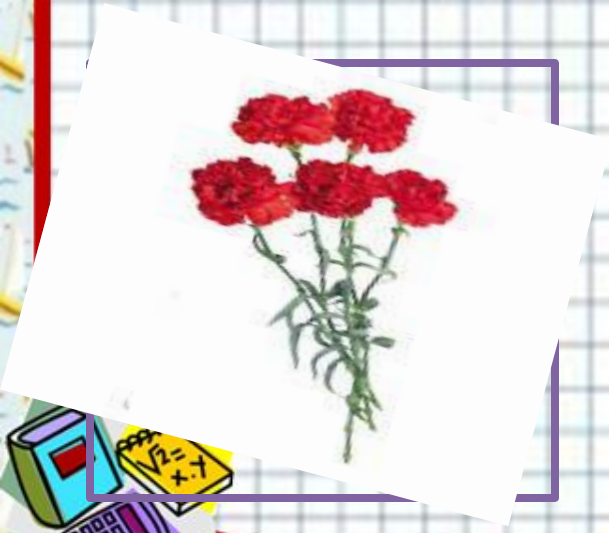

1 2 3 4

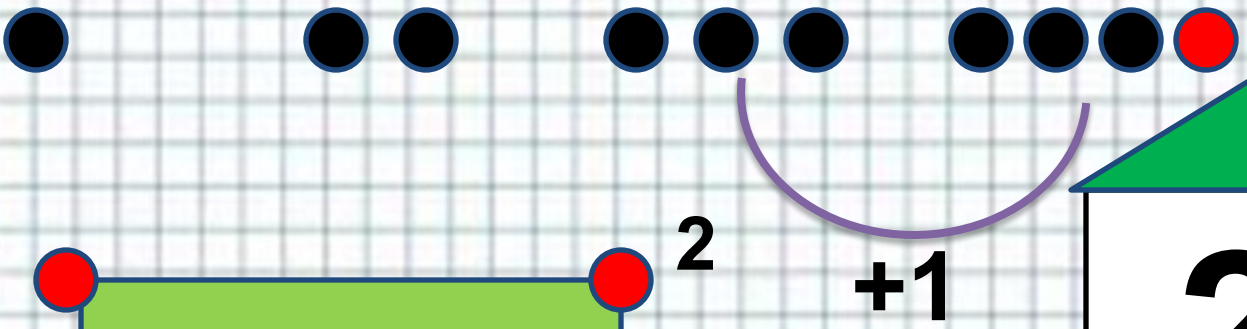

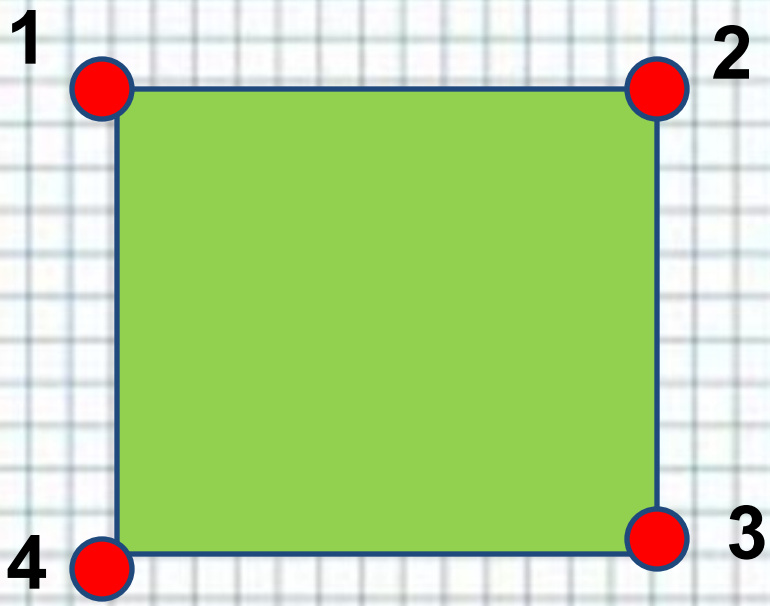

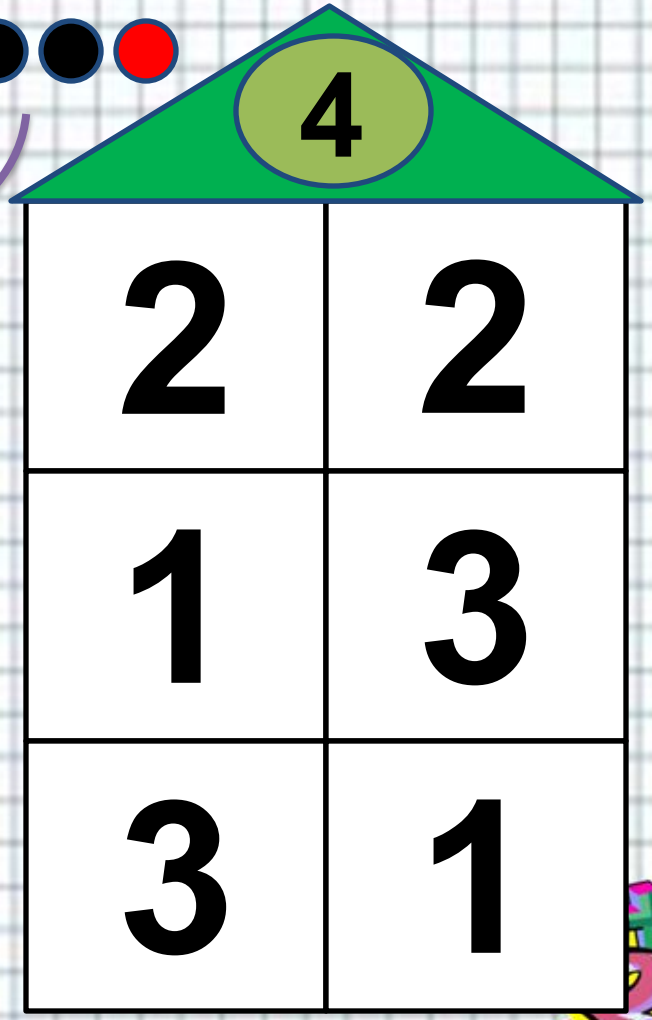

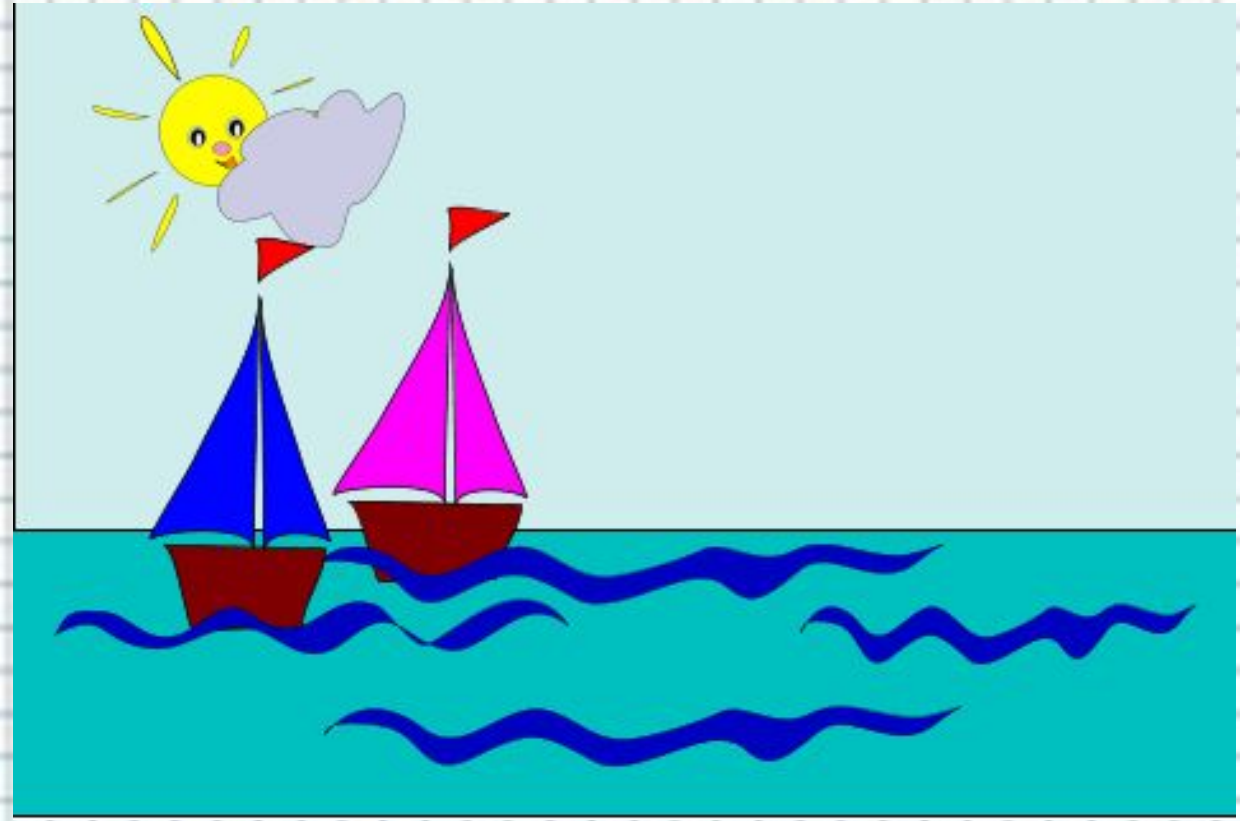

2 + 1

2 + 2

4 - 2

3 + 1

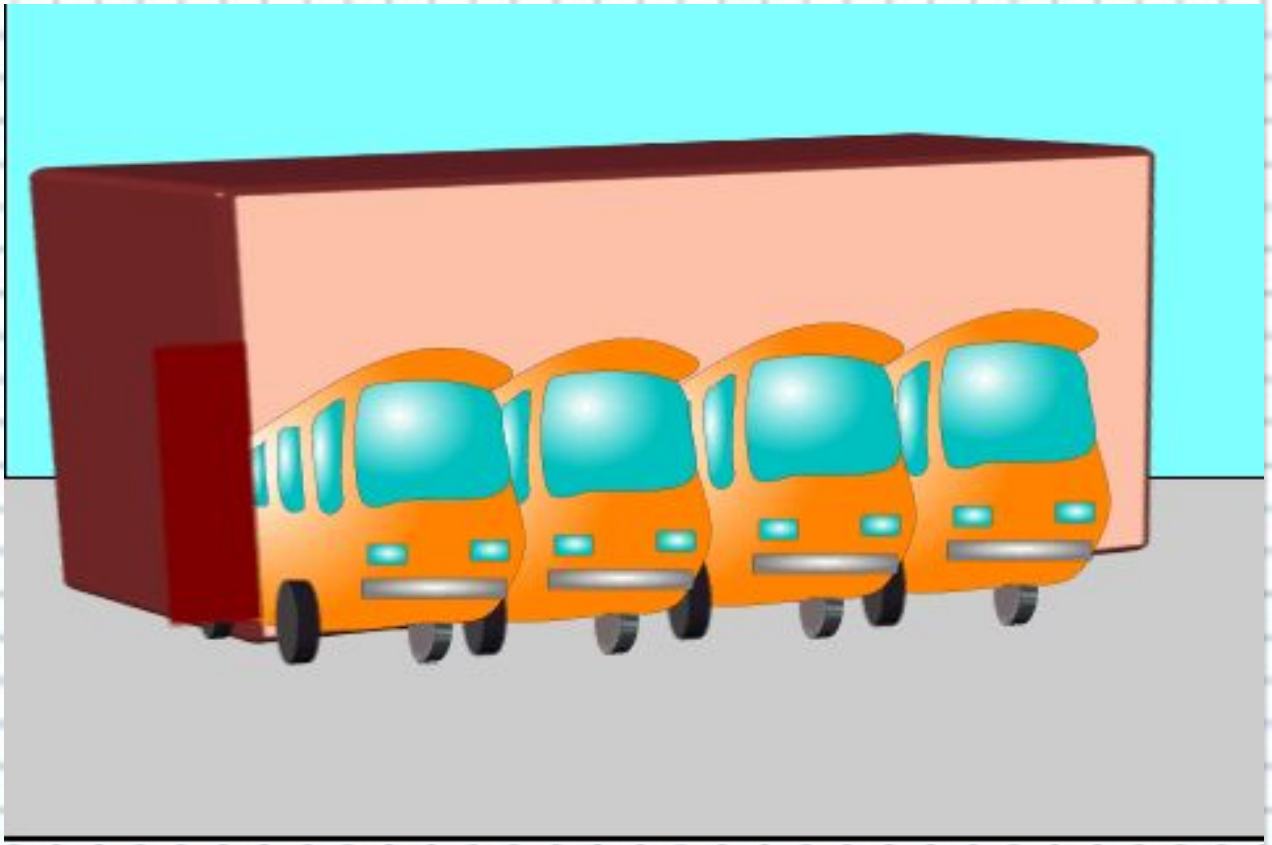

5 - 1

4 - 1

2 + 2

4 - 2

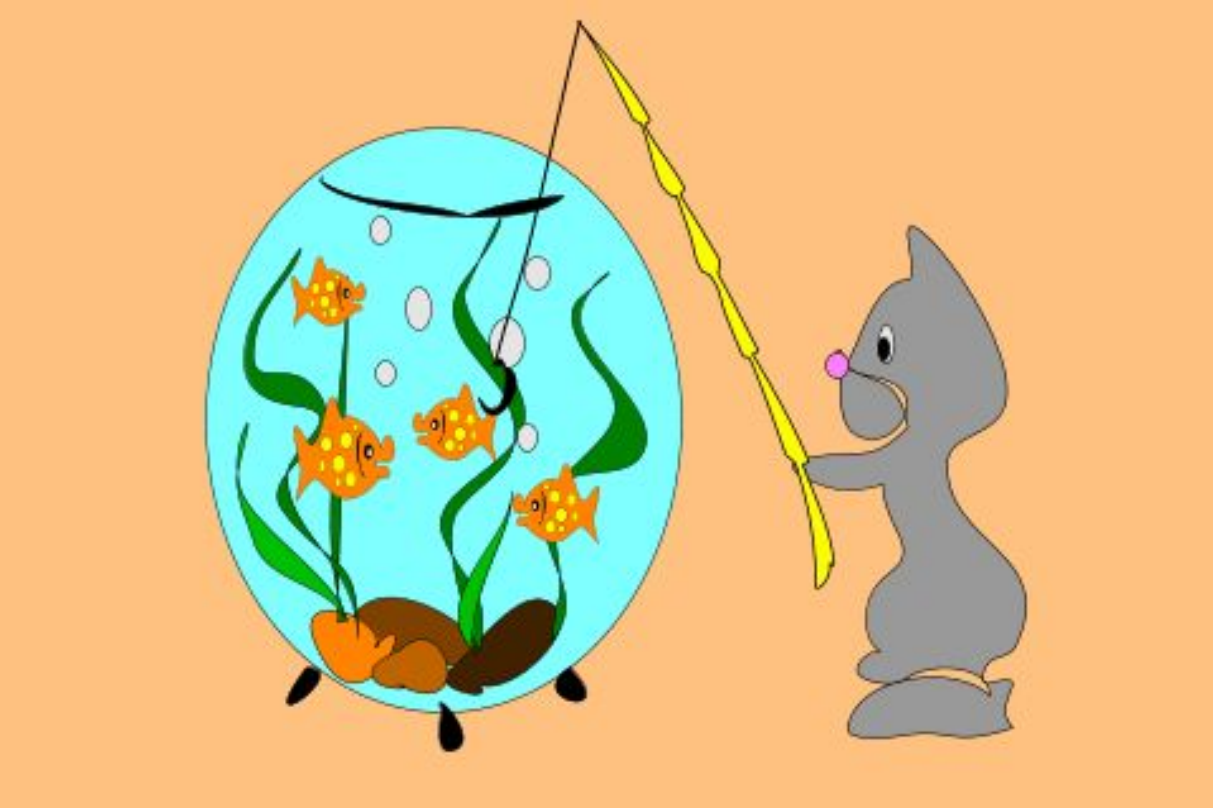

5 - 1

4 - 2

3 + 1

4 - 1

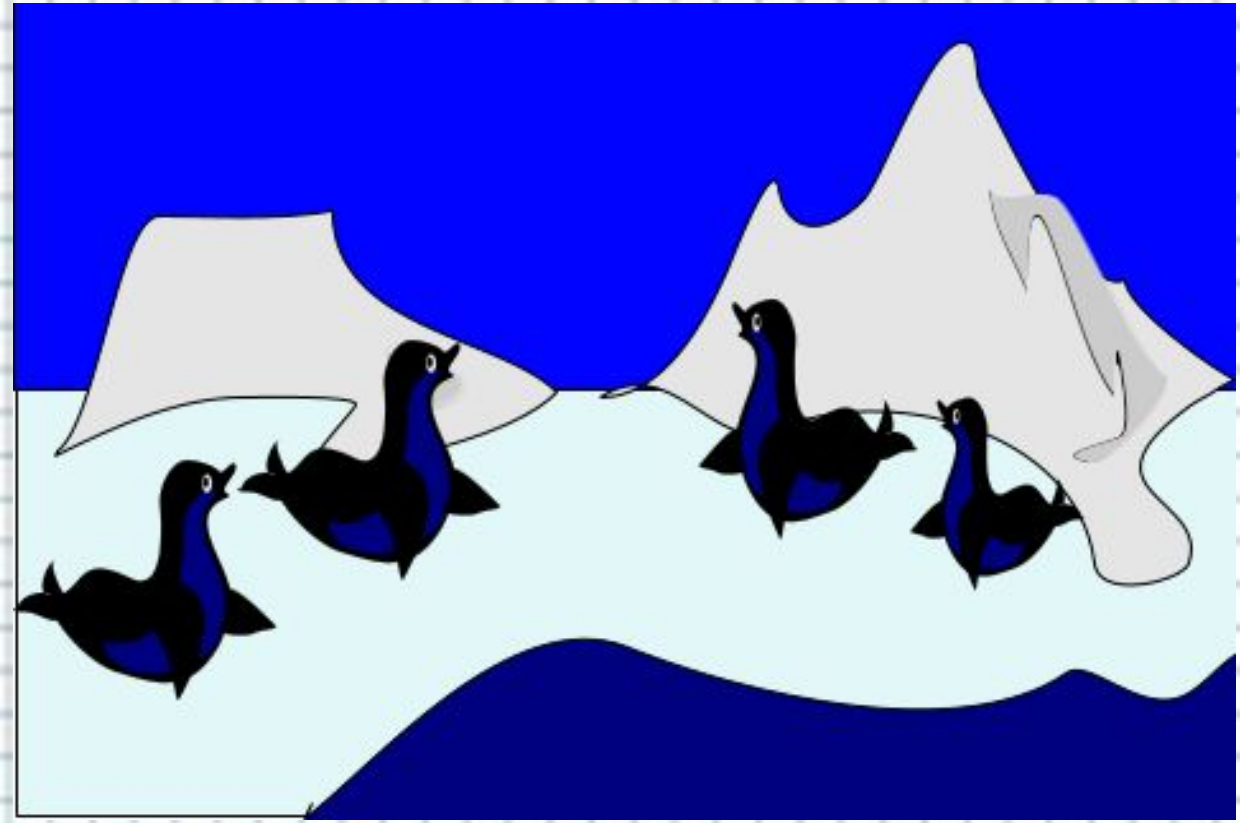

4 + 1

4 - 1

4 - 2

5 - 1

4

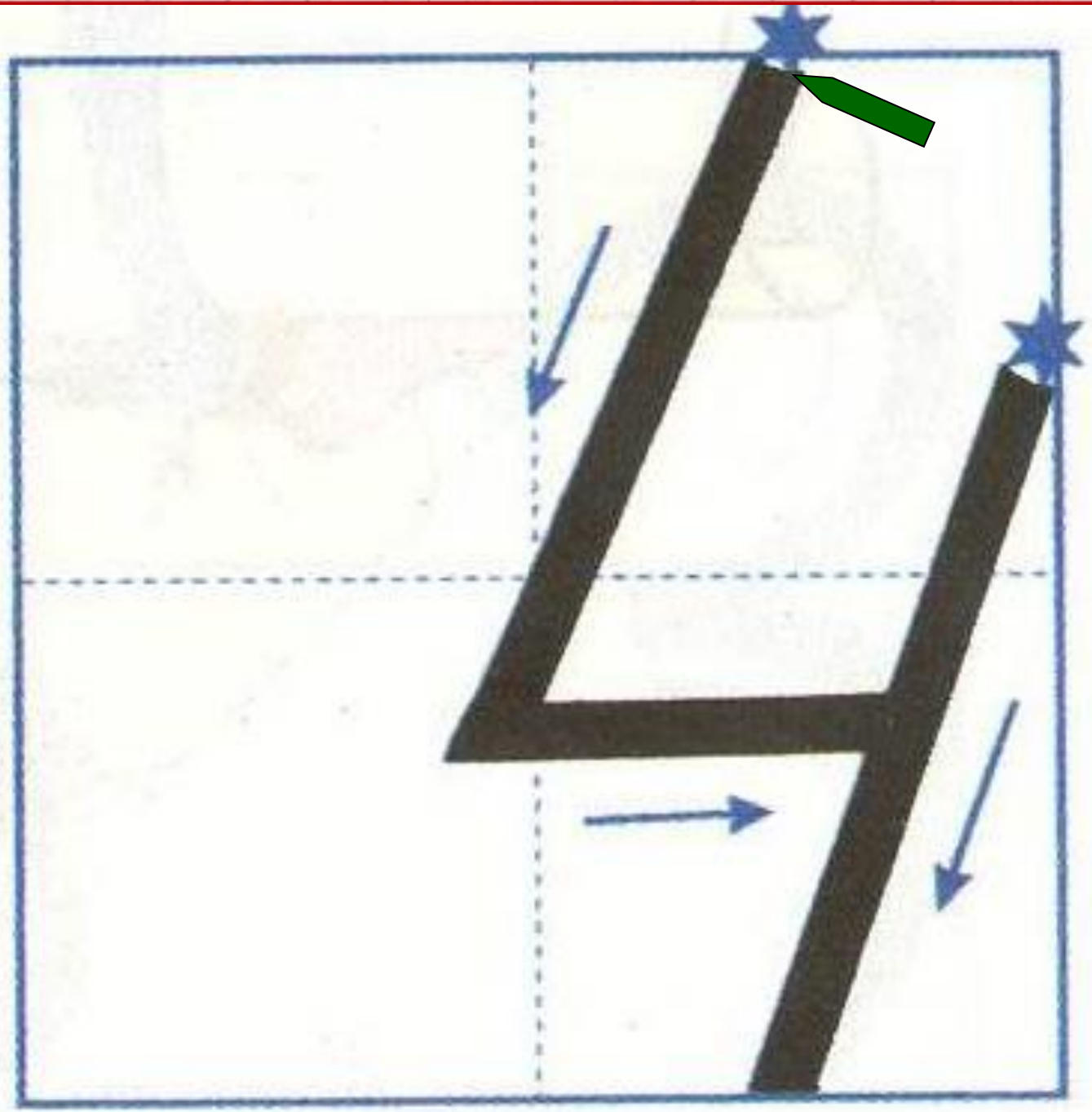