Графический диктант: Формулы

Математика.

5 класс

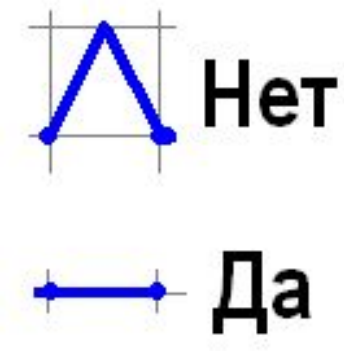

Приготовьтесь!

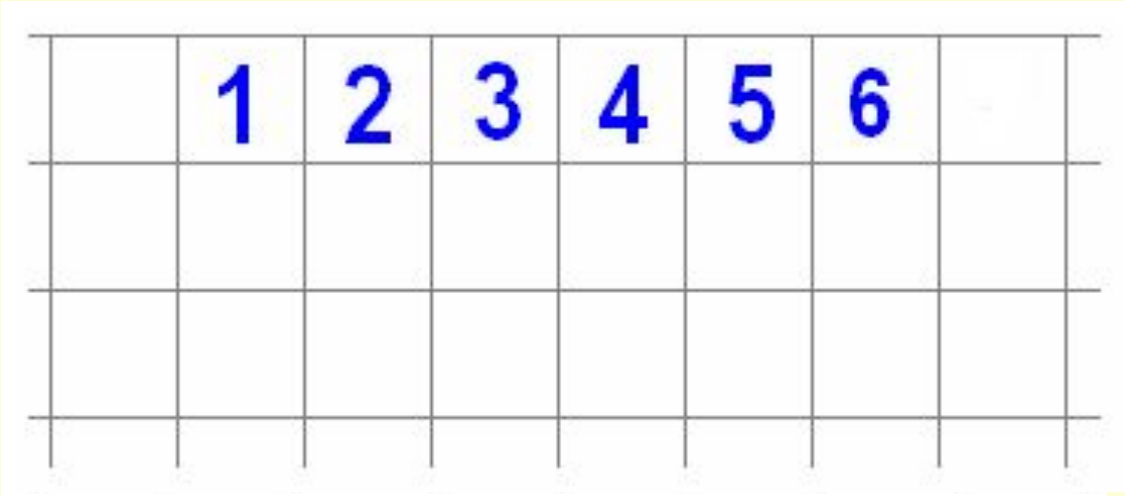

1)

Площадь прямоугольника со сторонами 12 *и* 8*см равна* 40*см*^{2}.

2)

Периметр квадрата со стороной 15 *см равен* 60 *см.*

3)

Площадь квадрата

со стороной 5 см равна 25 см^2.

4)

Формула периметра прямоугольника :

$$S = ab?$$

5)

Пройденный путь вычисляется по формуле:

$$S = v \cdot t$$

6)

$$5^2 + 10 = 35 \ ?$$

Ответы

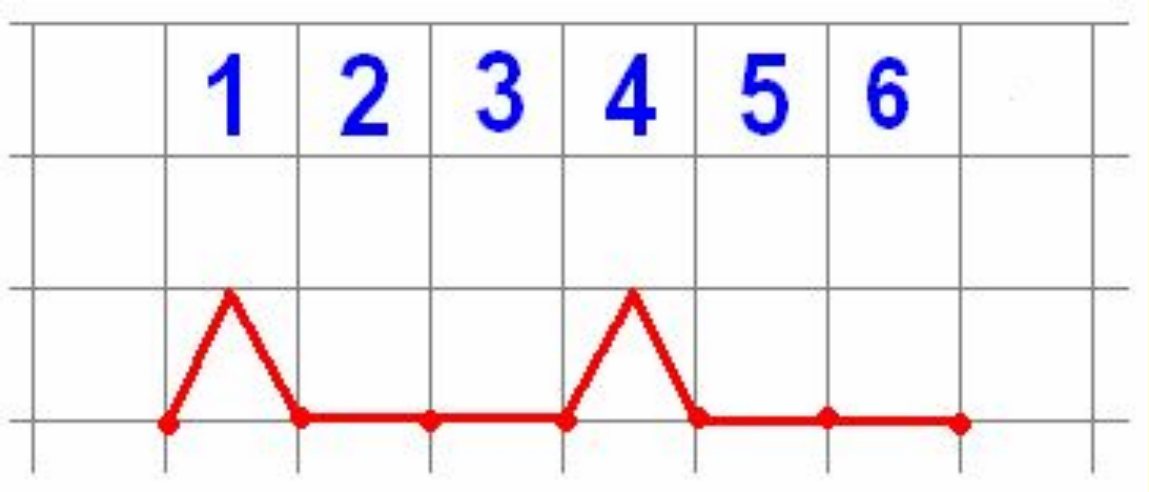

Поставь себе оценку!

6 правильных ответов – «5»;

5 правильных ответов – «4»;

4 правильных ответа – «3».