210 КАРТИН КОТОРЫЕ ТЫ ДОЛЖЕН ЗНАТЬ ИЛИ УМЕРЕТЬ

БЛОК 1

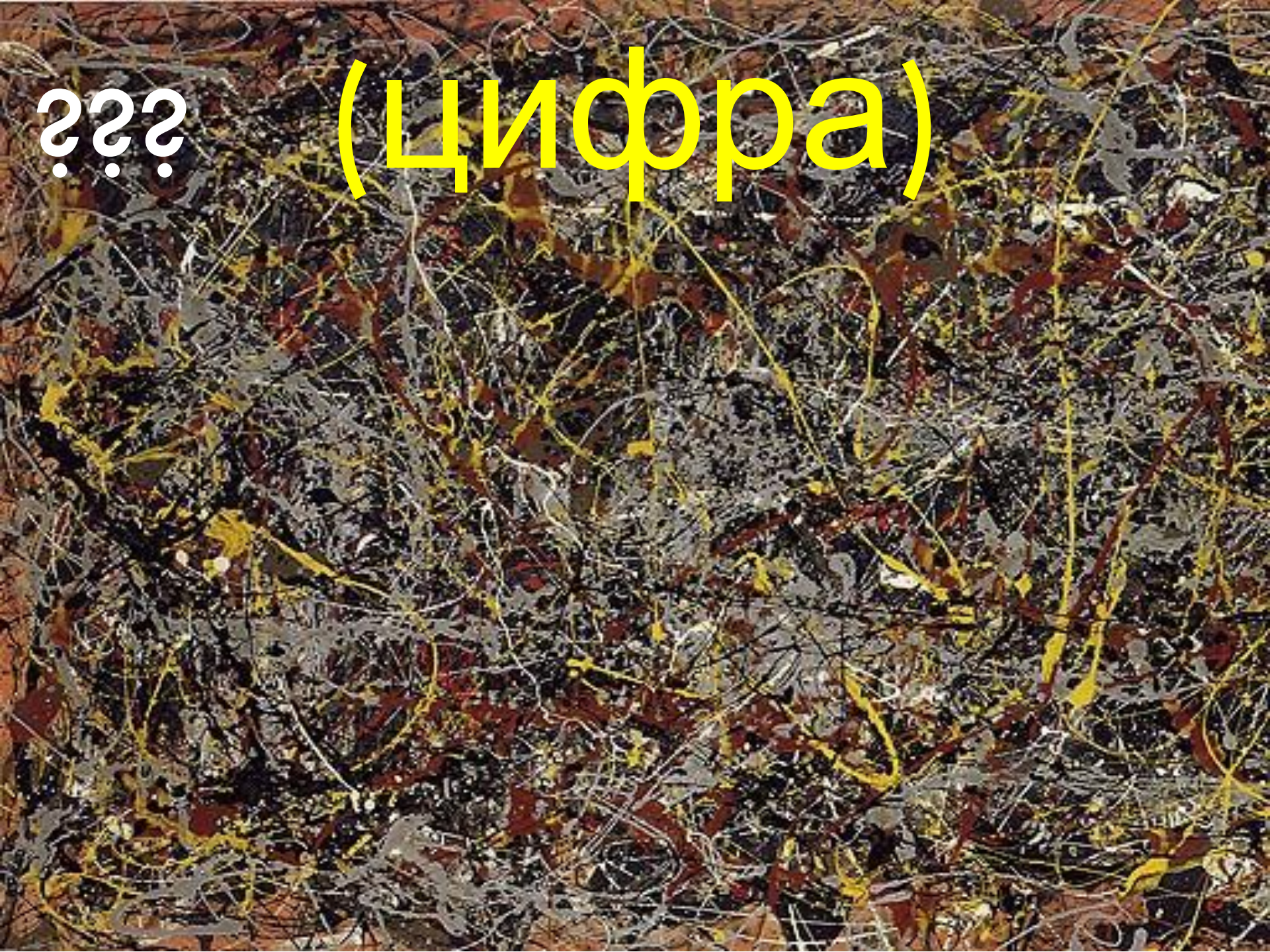
???
(цифра)

A

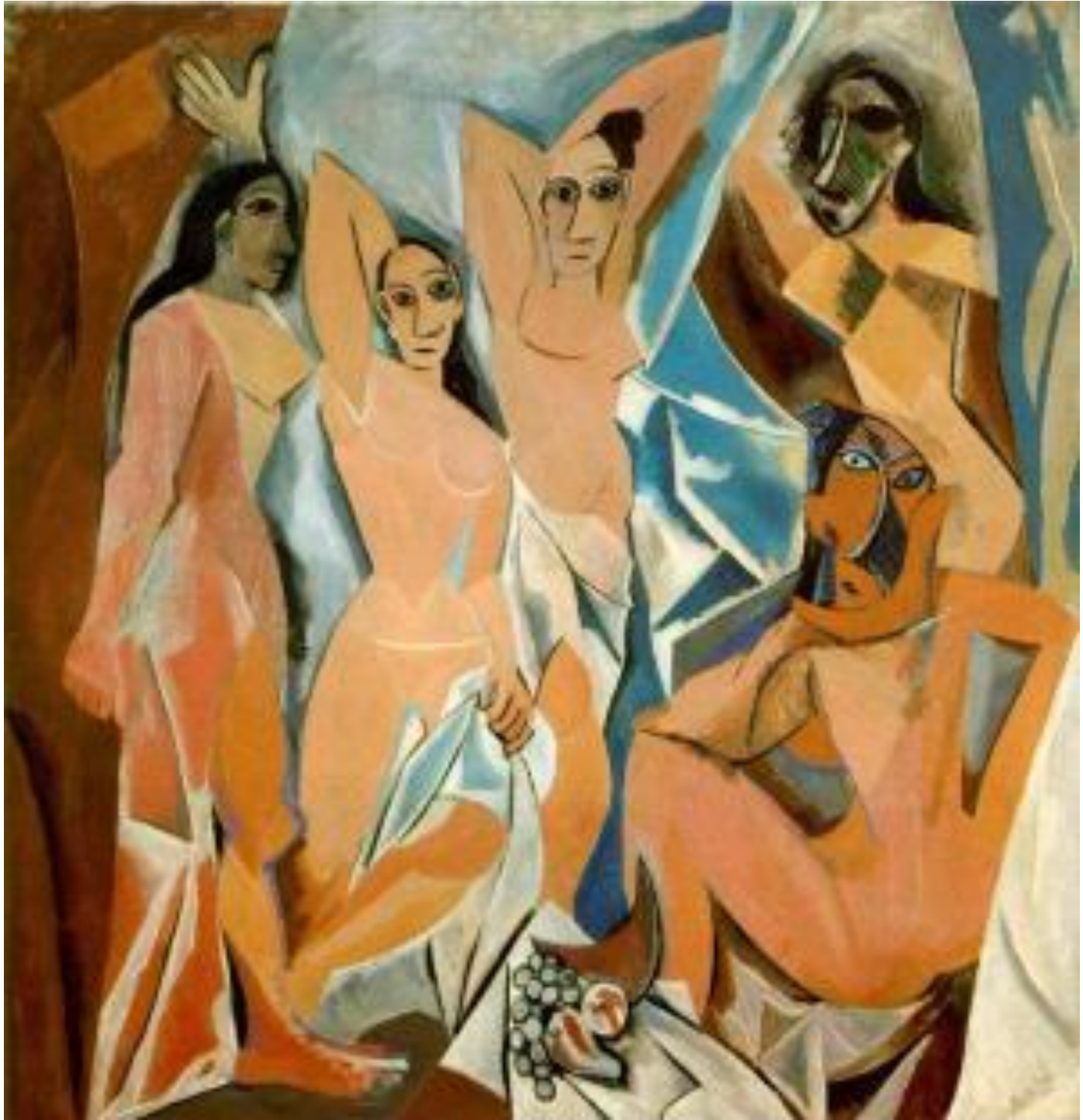

A

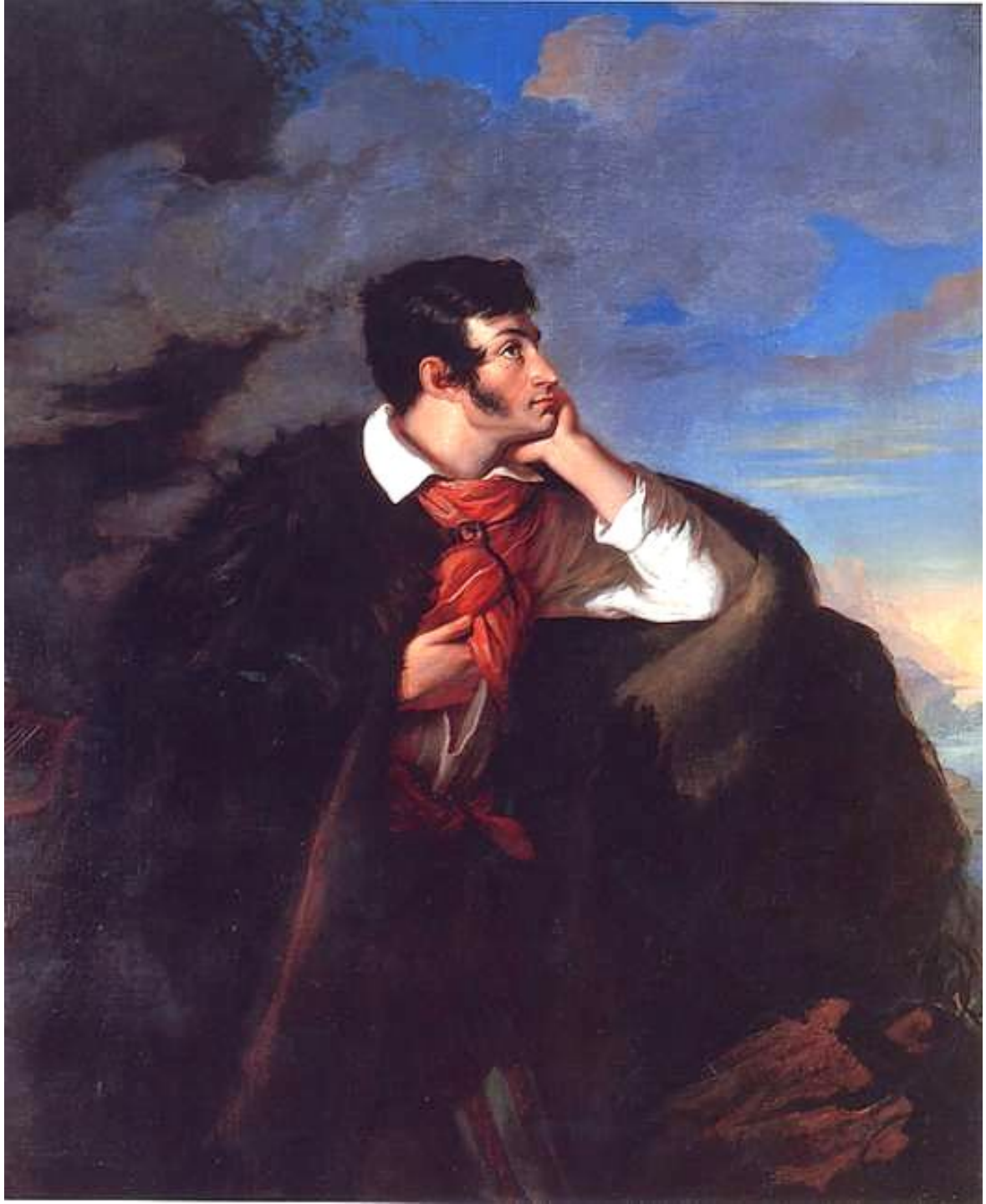

A

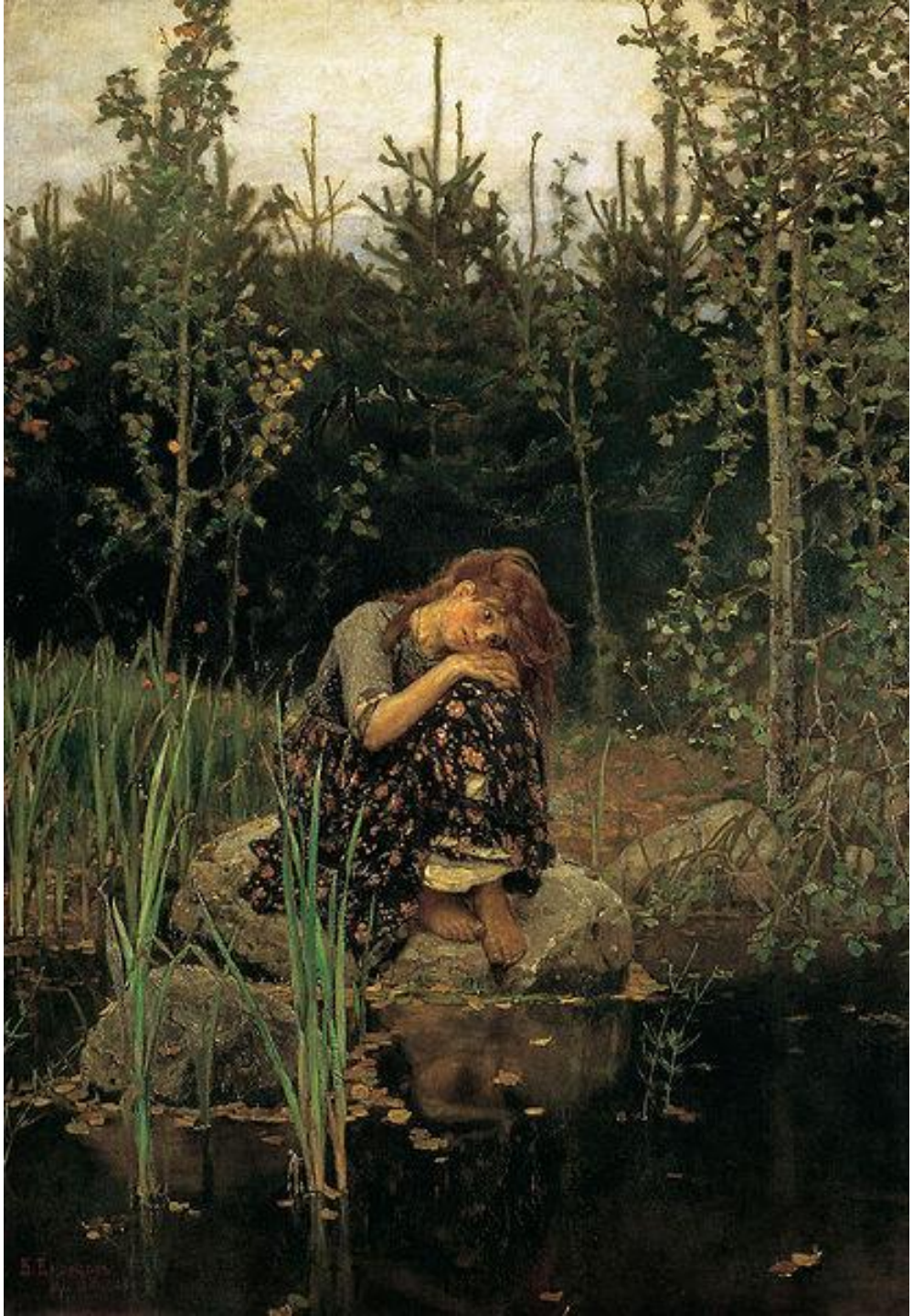

A

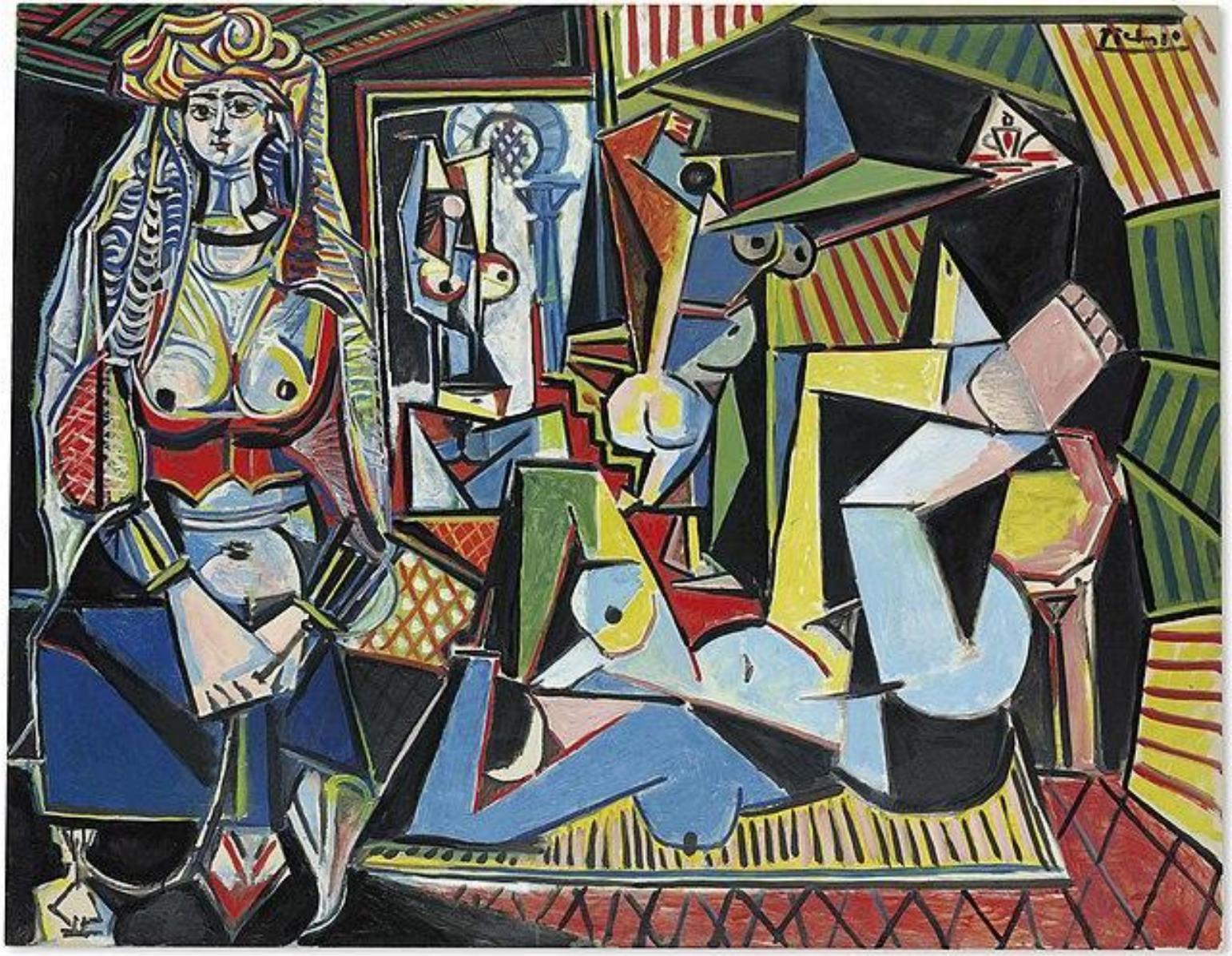

A

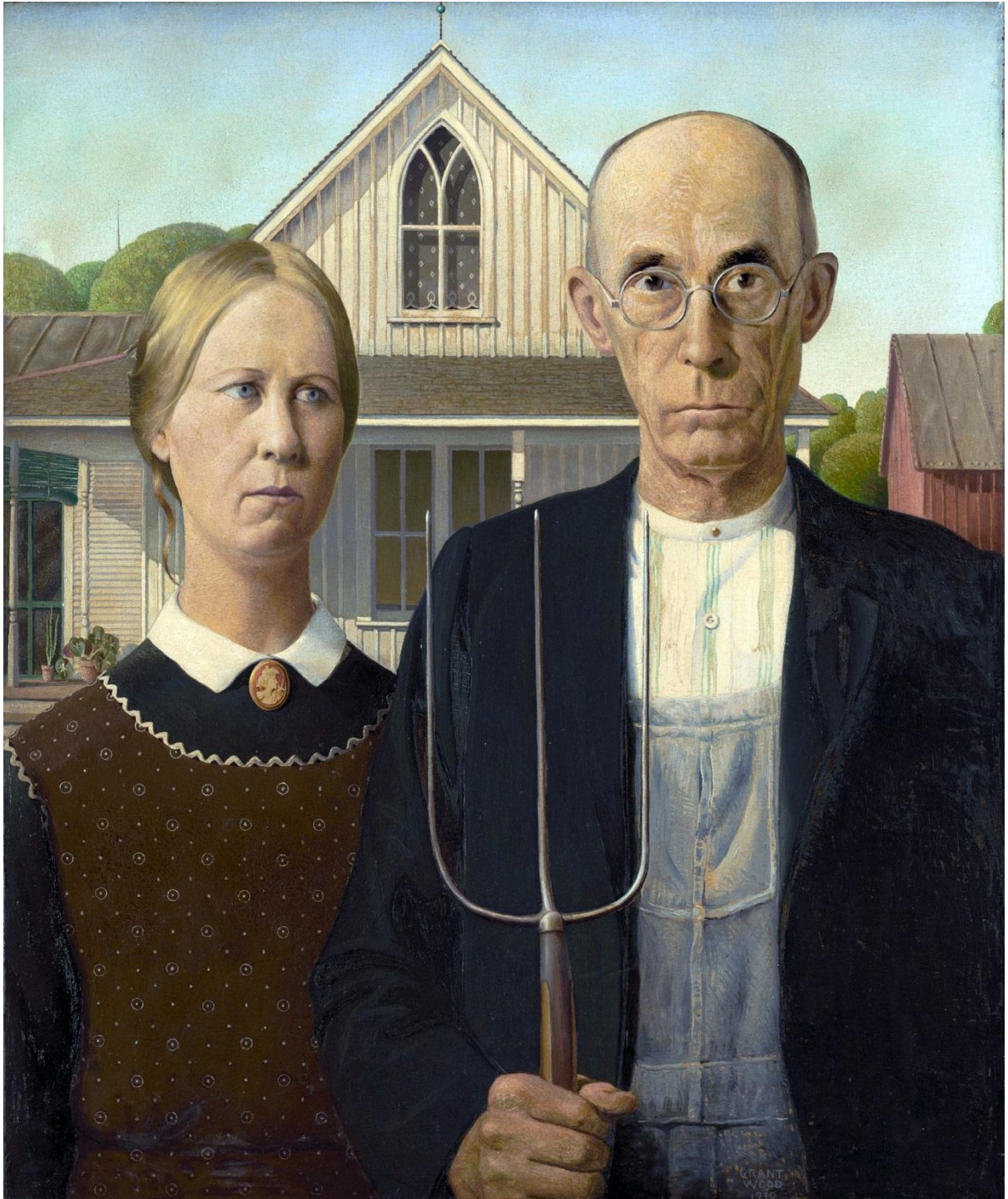

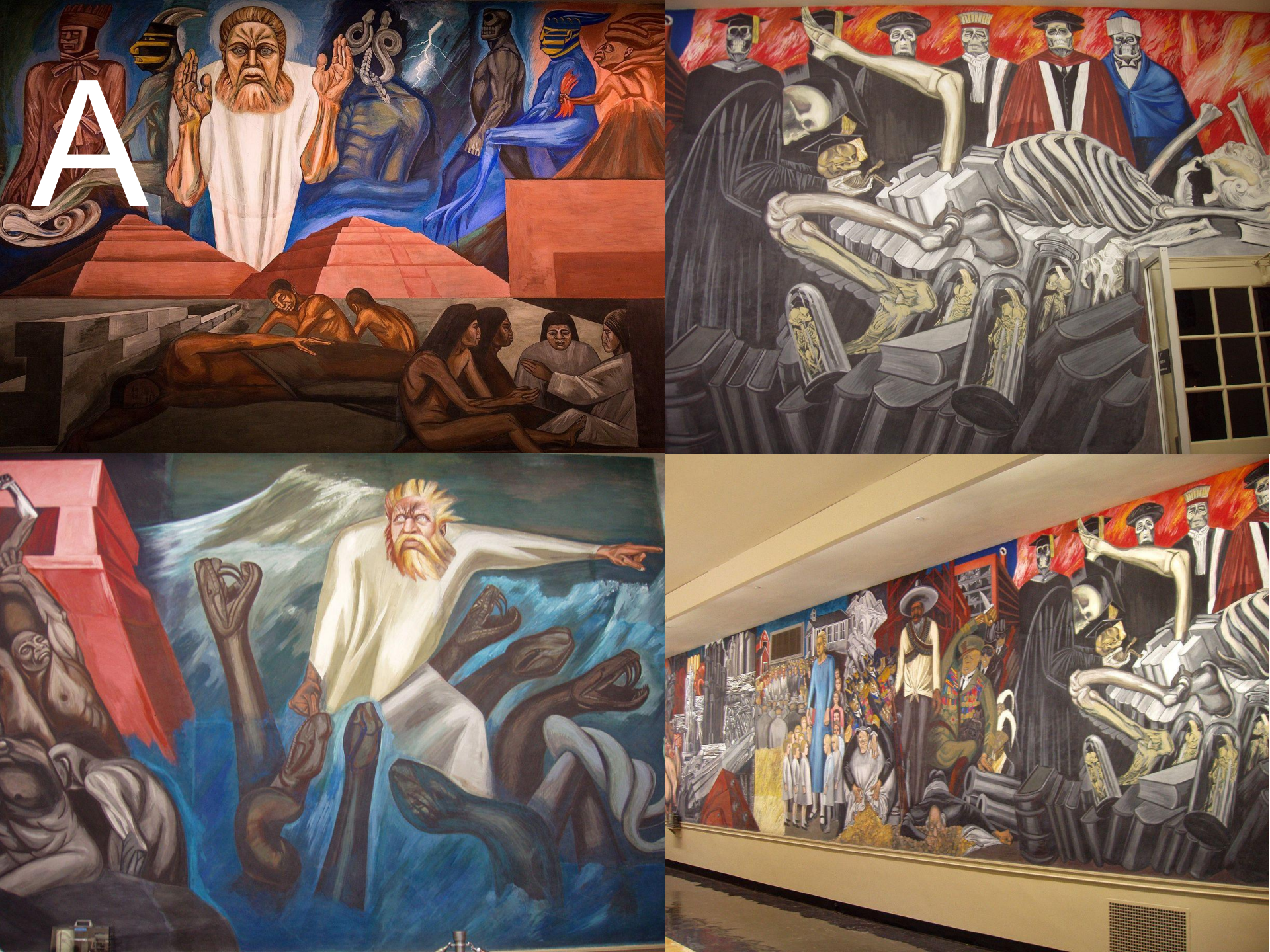
A

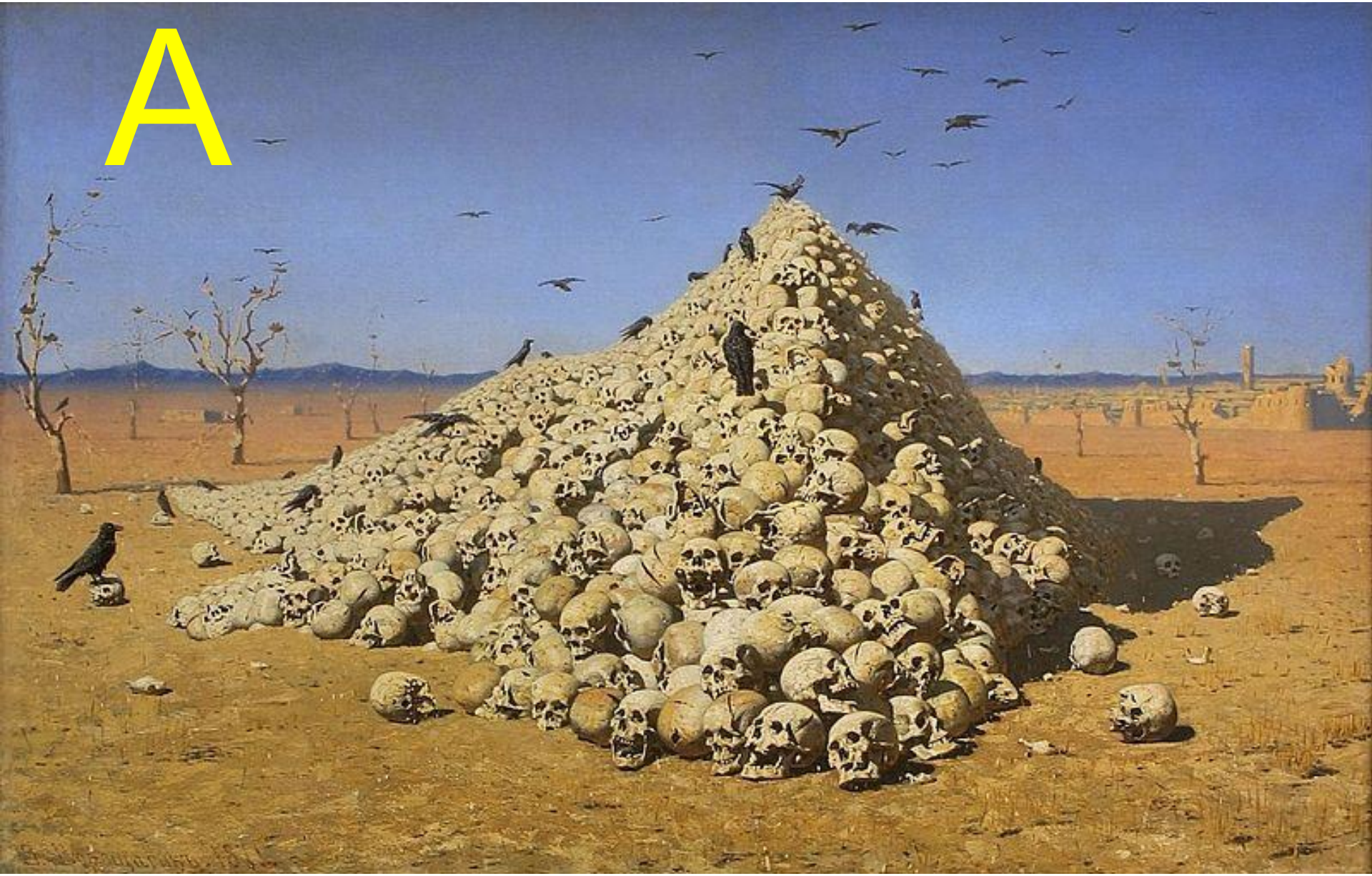
A

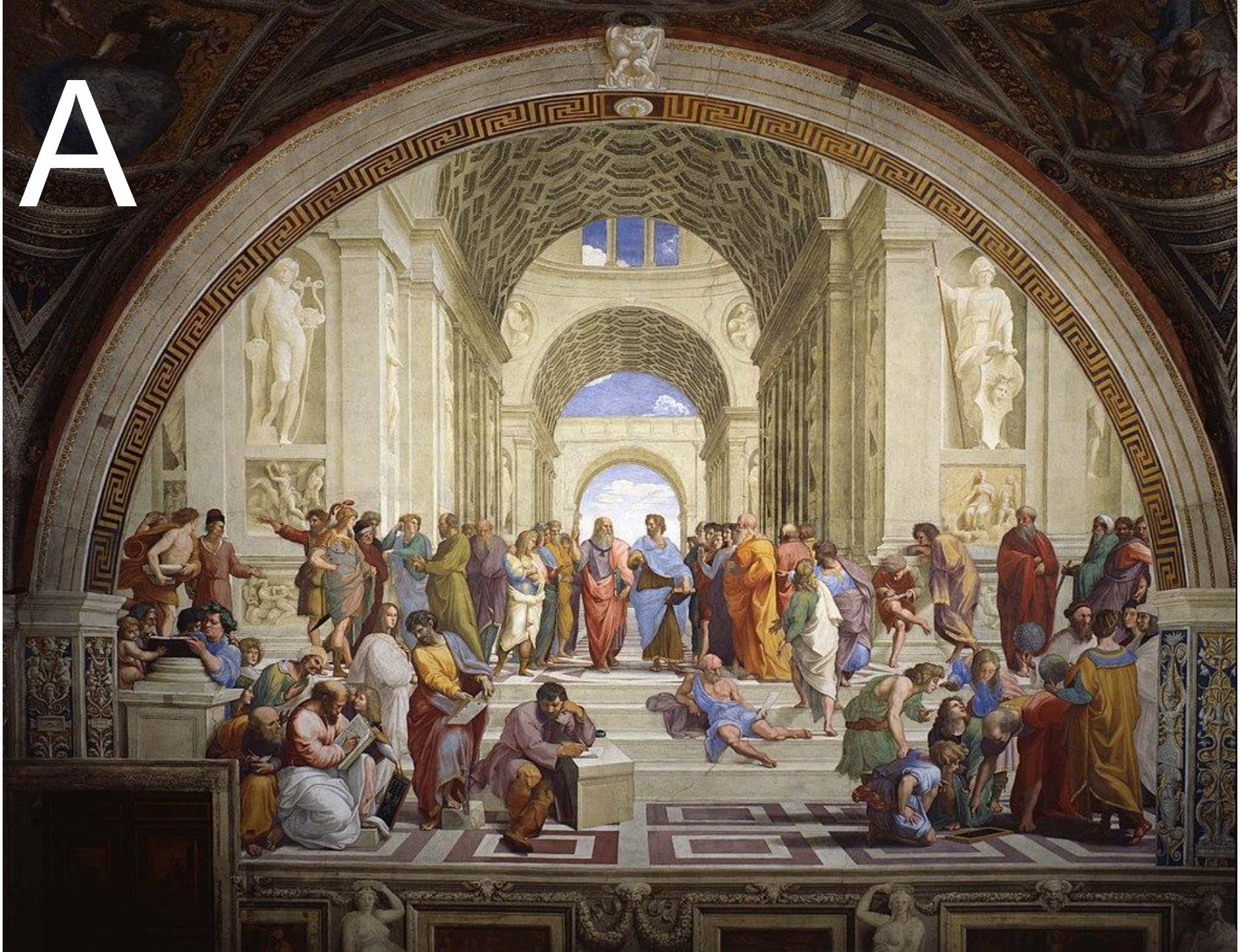
A

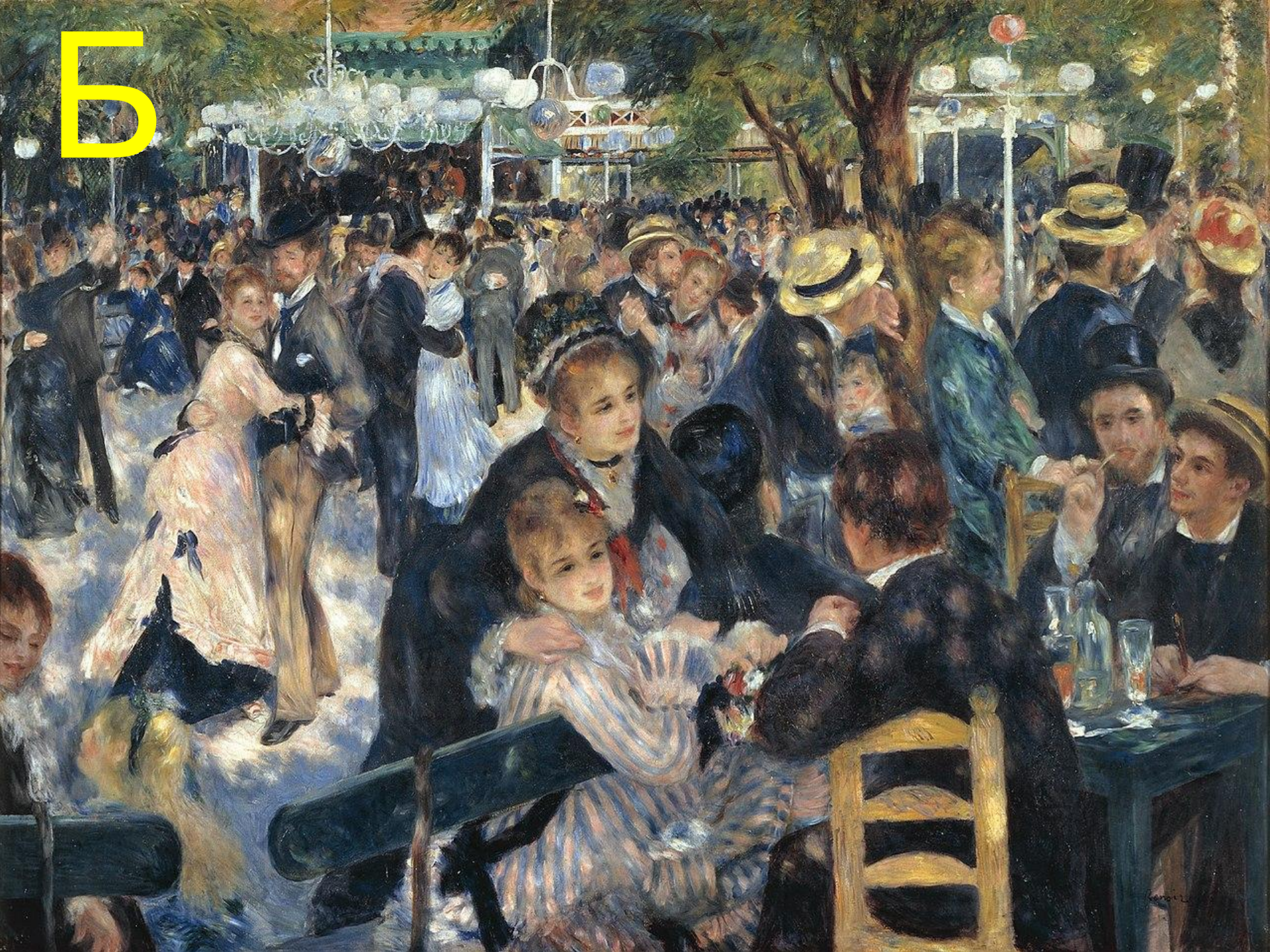
Б

Б

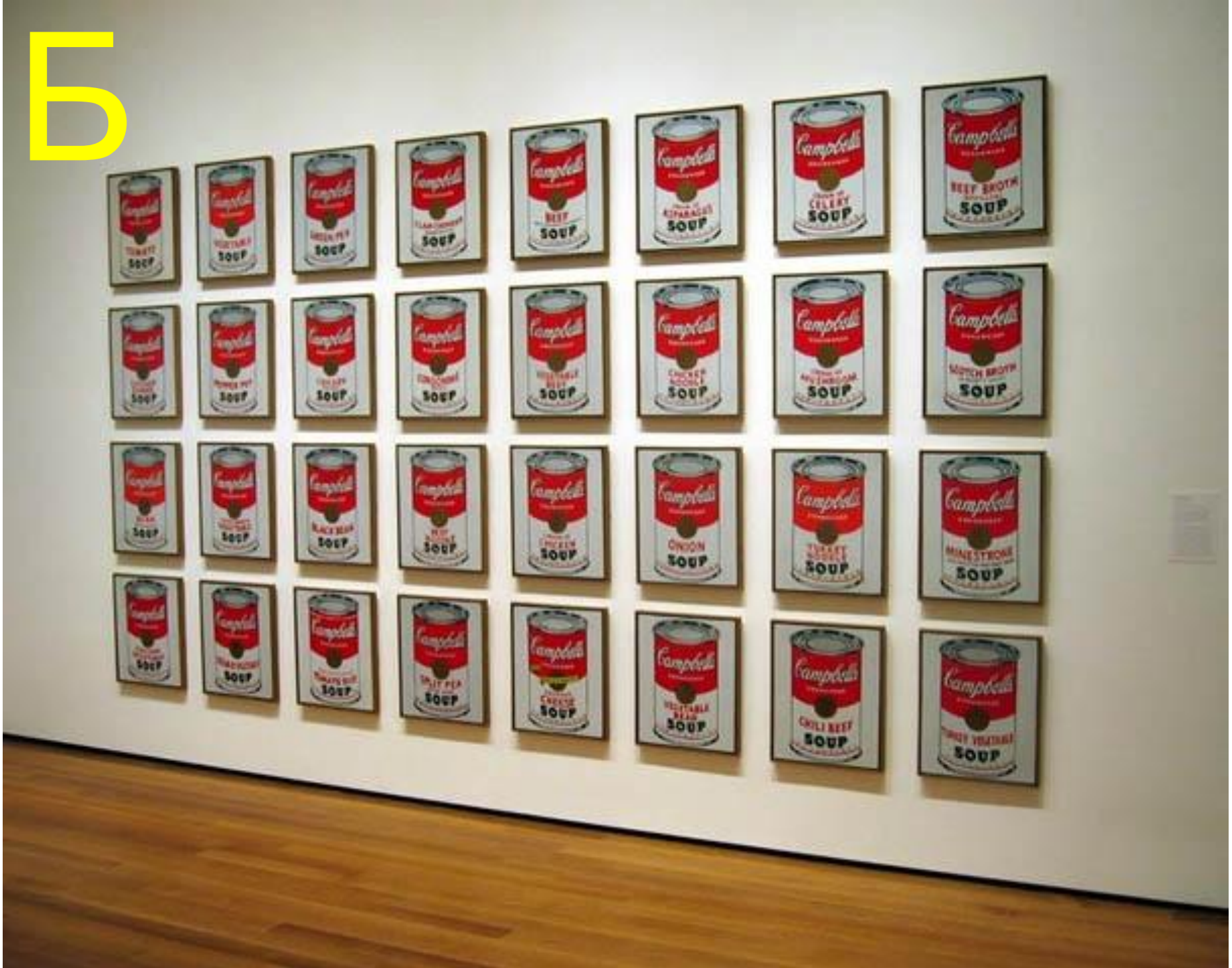
Campbell's
BEEF BROTH
SOUP
CELERY
SOUP
BEEF
SOUP
ASPARAGUS
SOUP
SCOTCH BROTH
SOUP
CHICKEN
SOUP
ONION
SOUP
MINESTRONE
SOUP
CHILI BEEF
SOUP

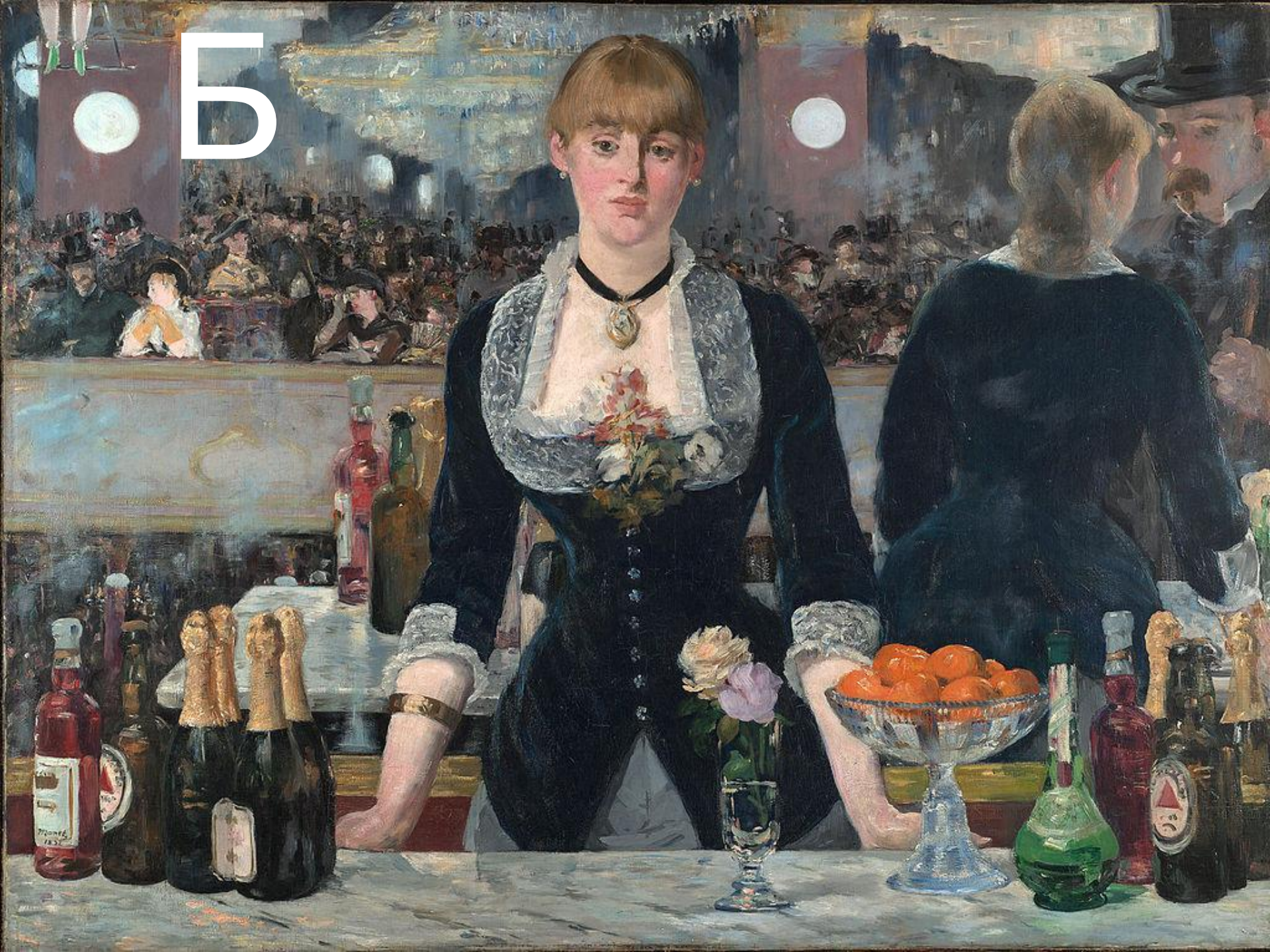
Б

Б

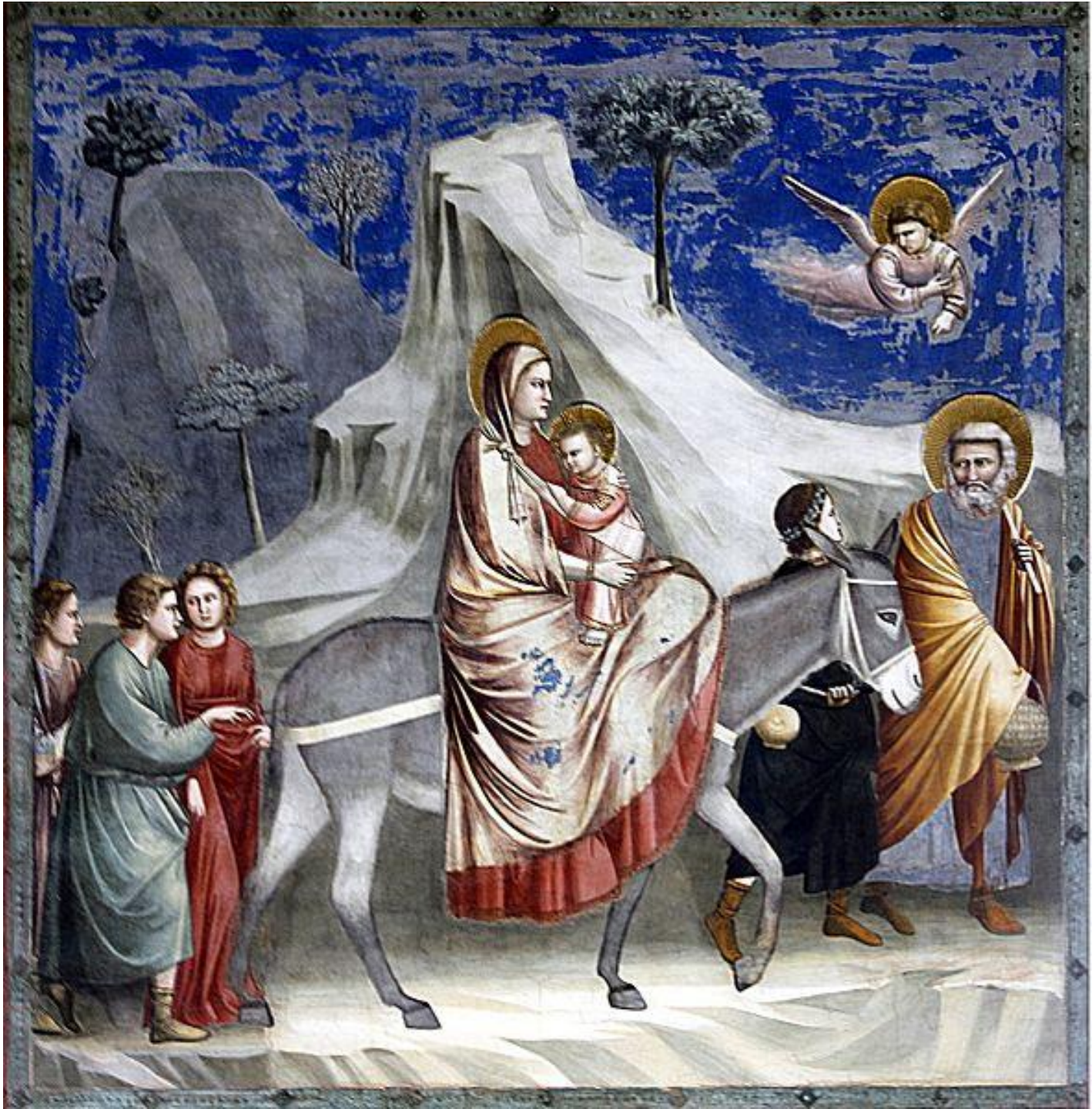

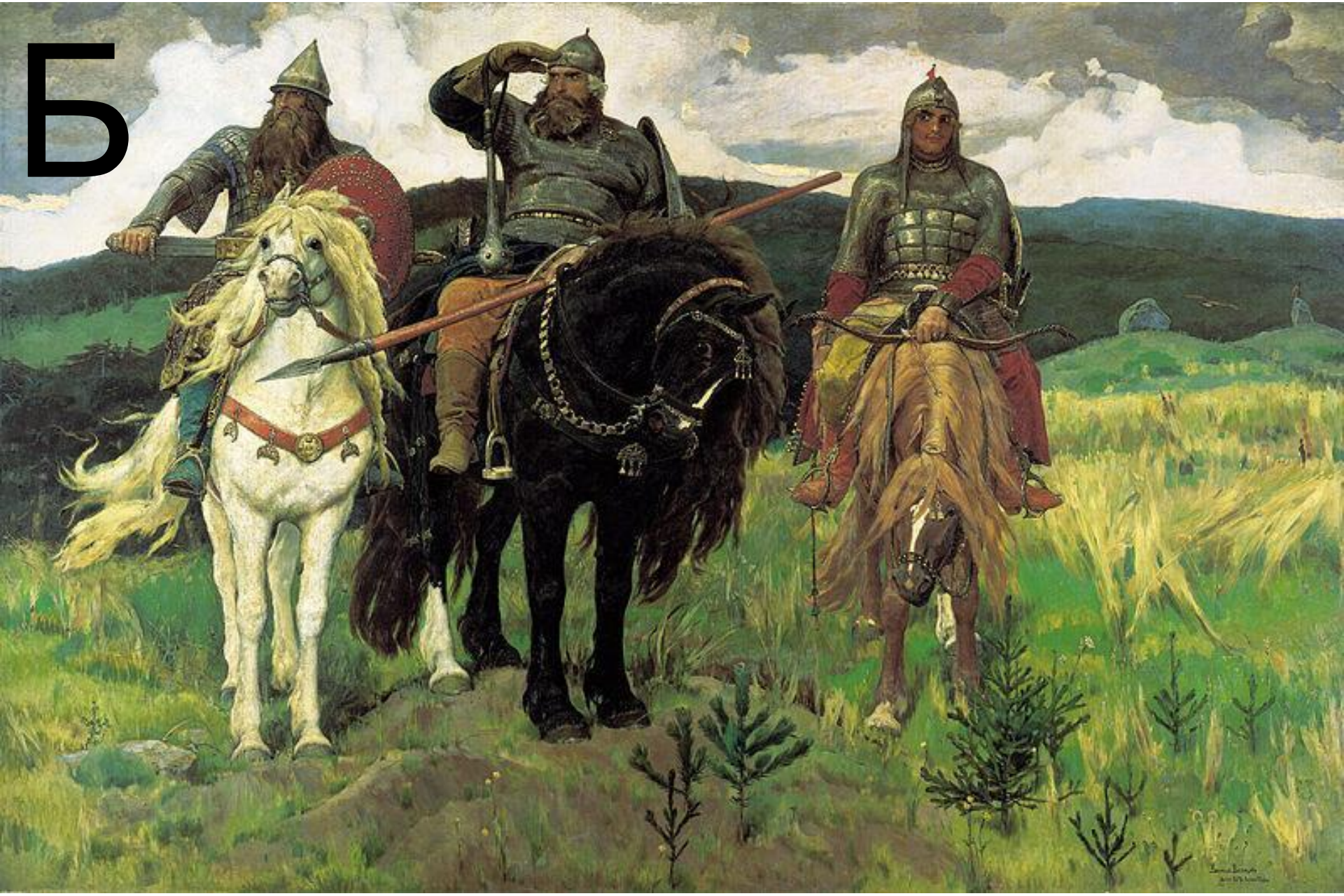
Б

Б

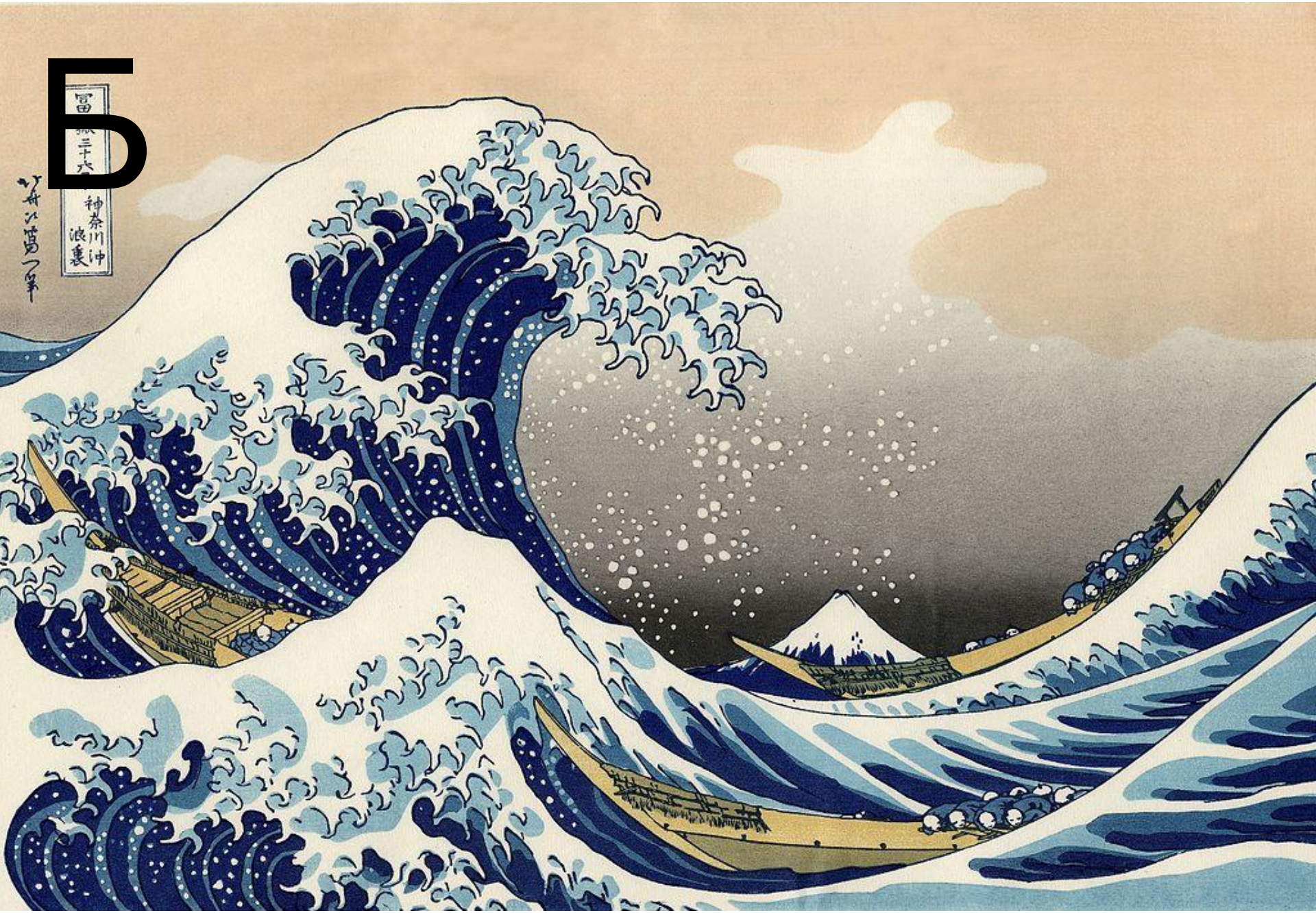

Б

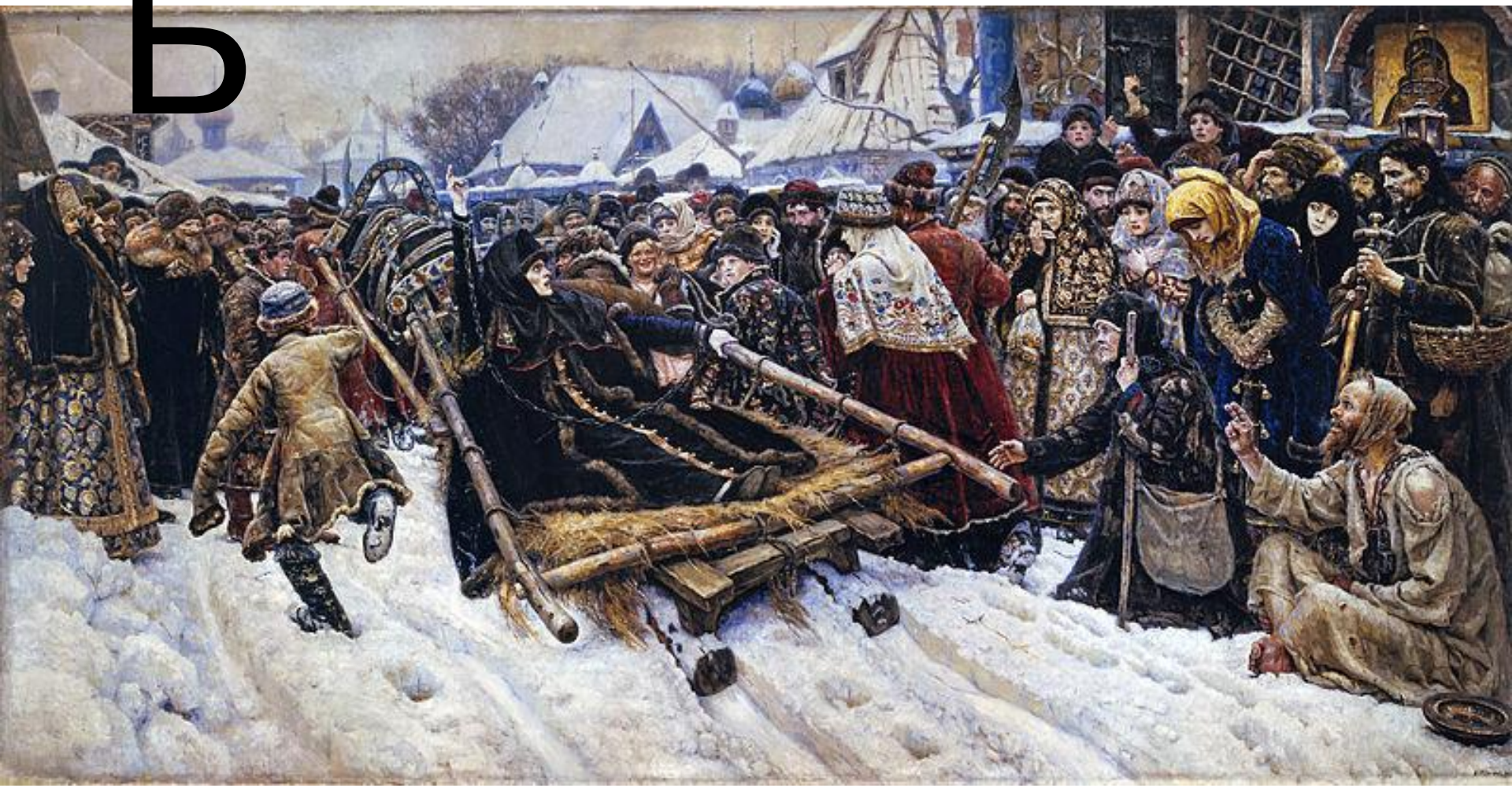

Б

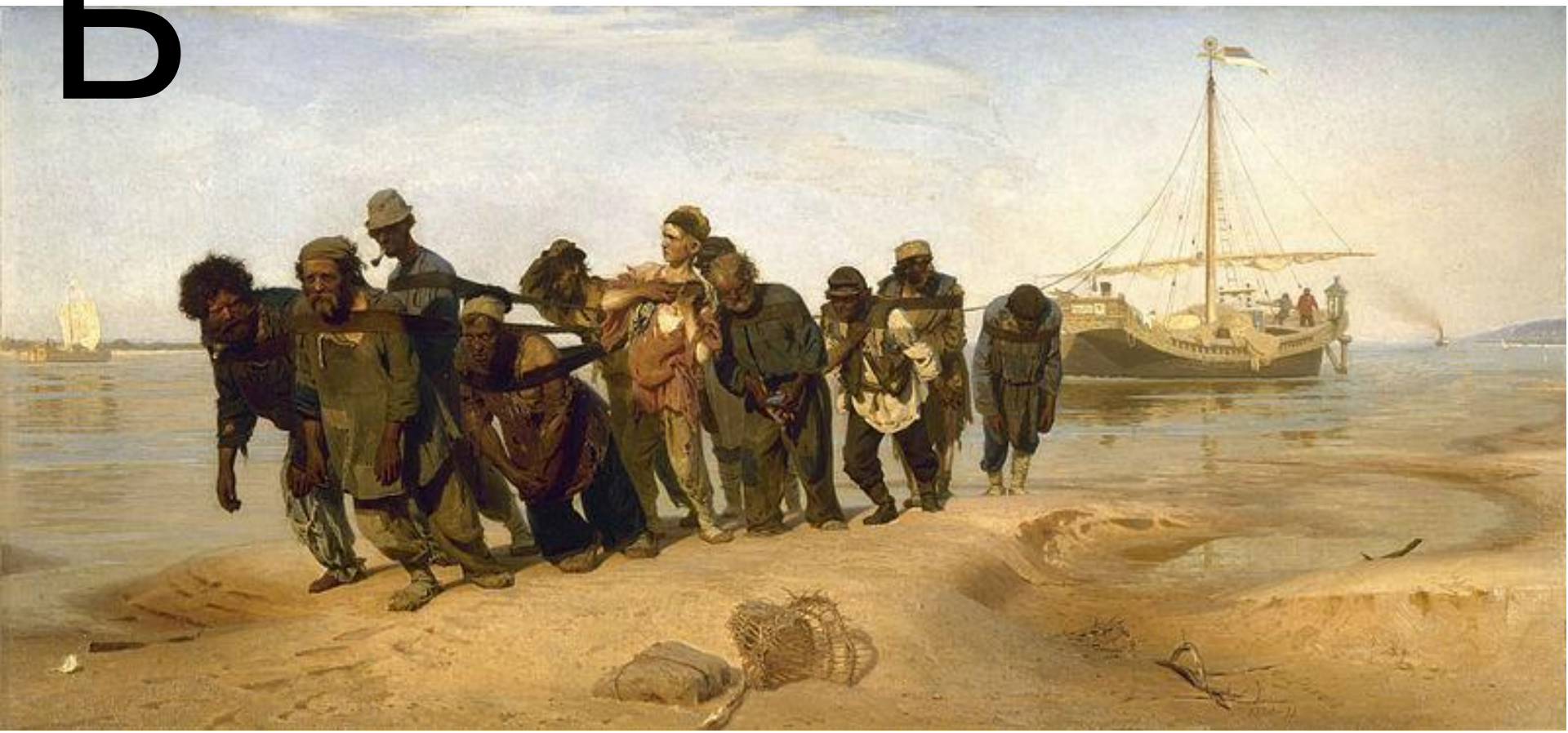

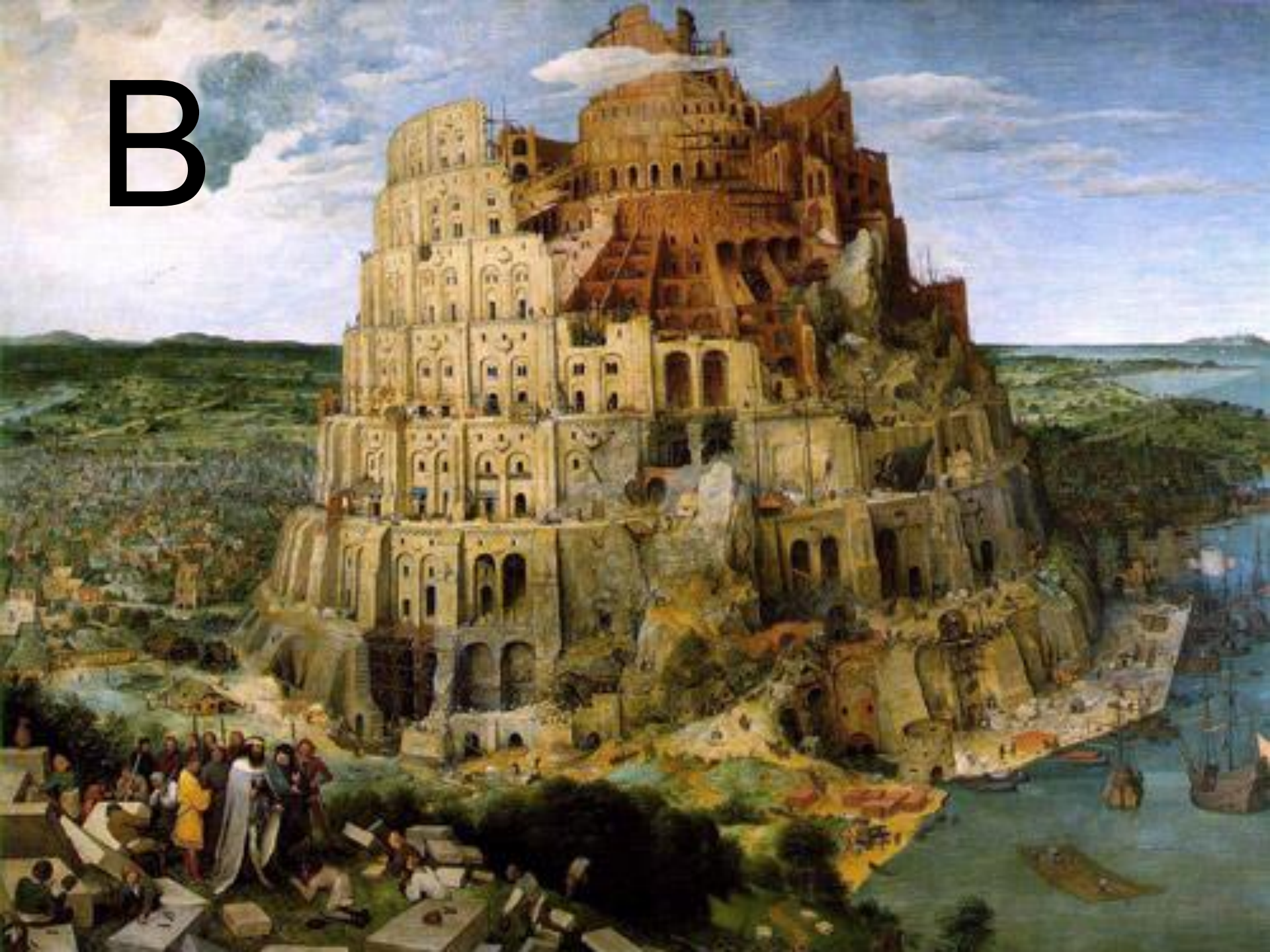
B

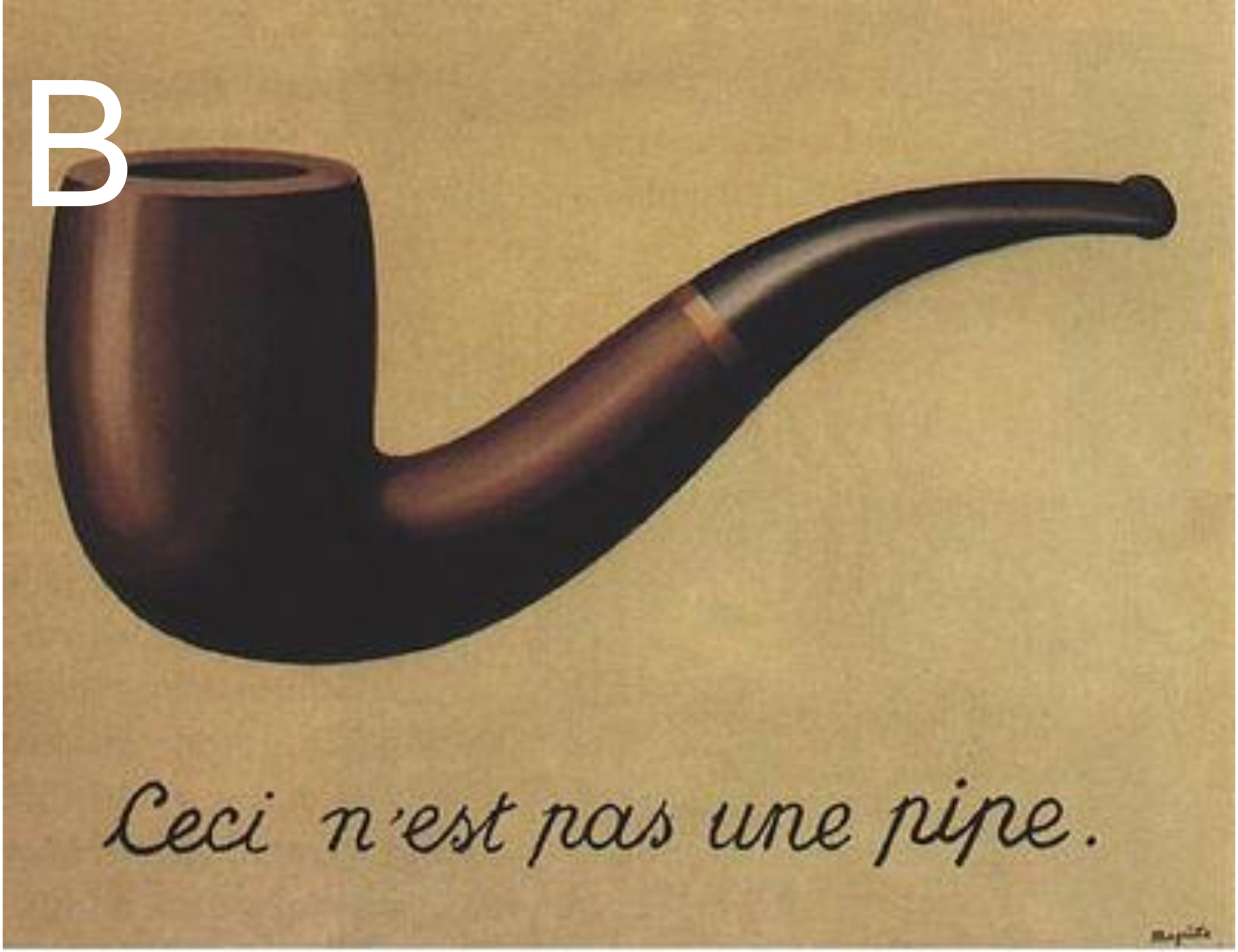
B

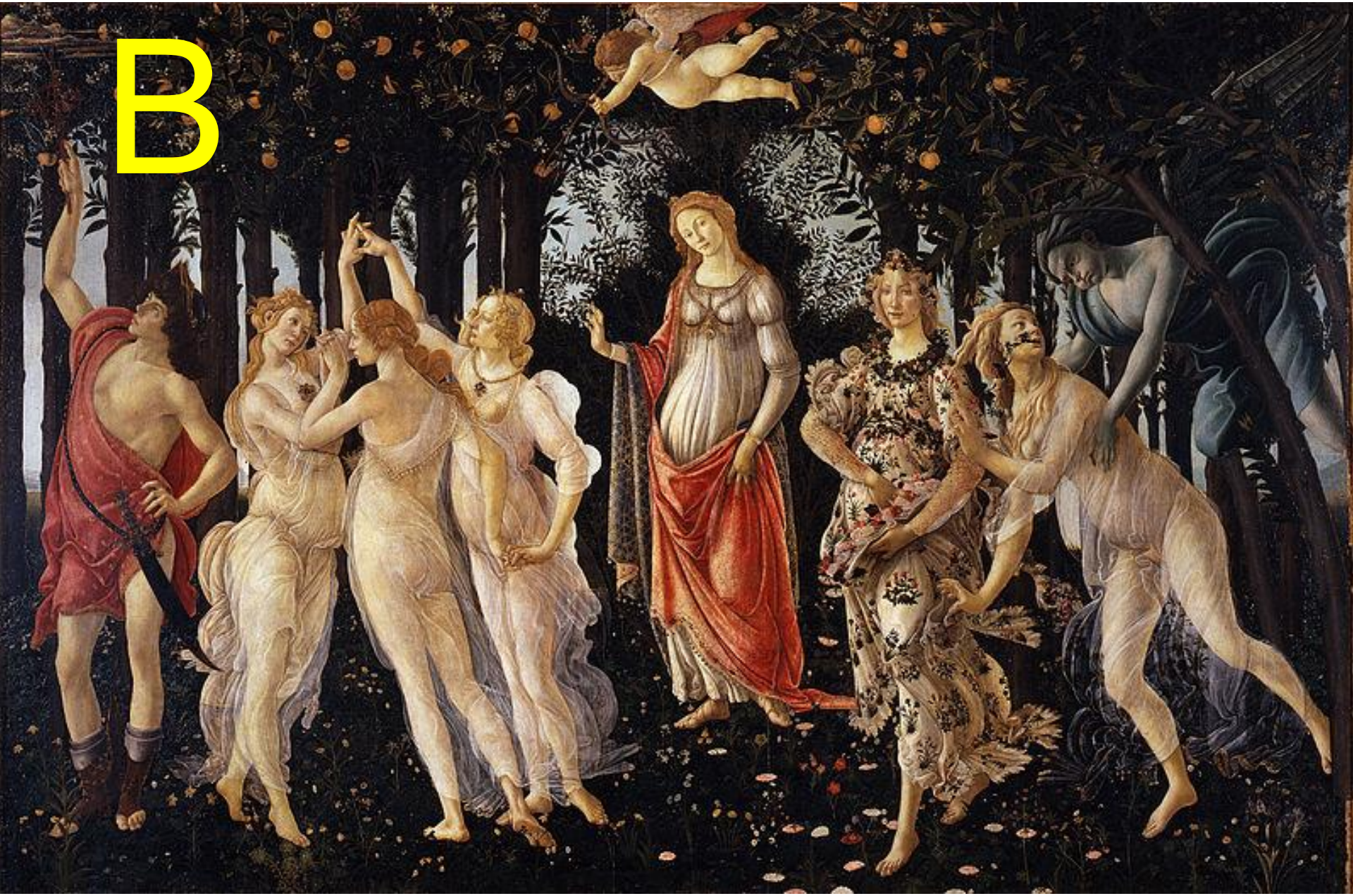

Ceci n'est pas une pipe.

B