ЛУЧШЕ ГОР МОГУТ БЫТЬ ТОЛЬКО ГОРЫ!

Пособие «Основы математических знаний…»
часть 3. Занятие 26

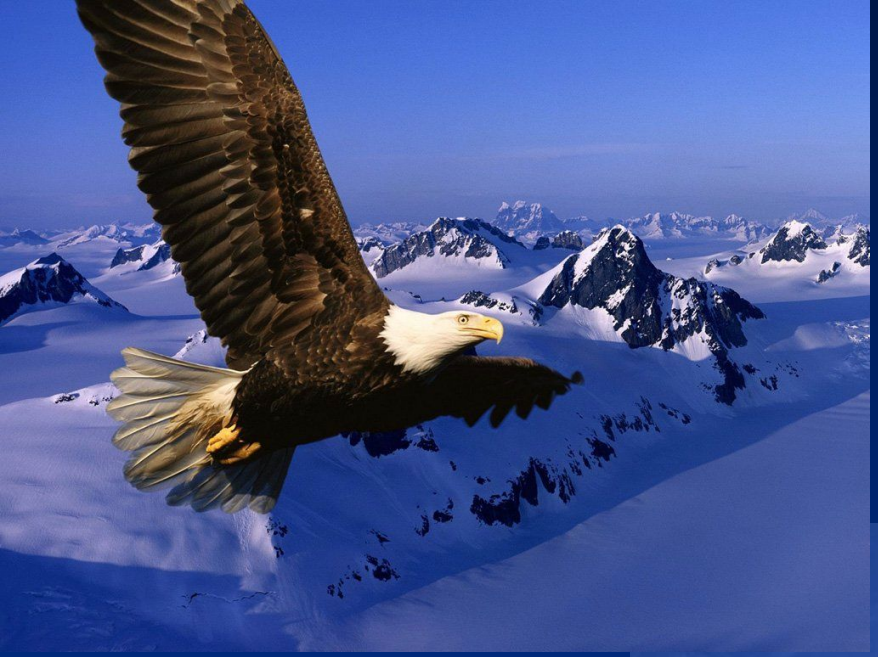

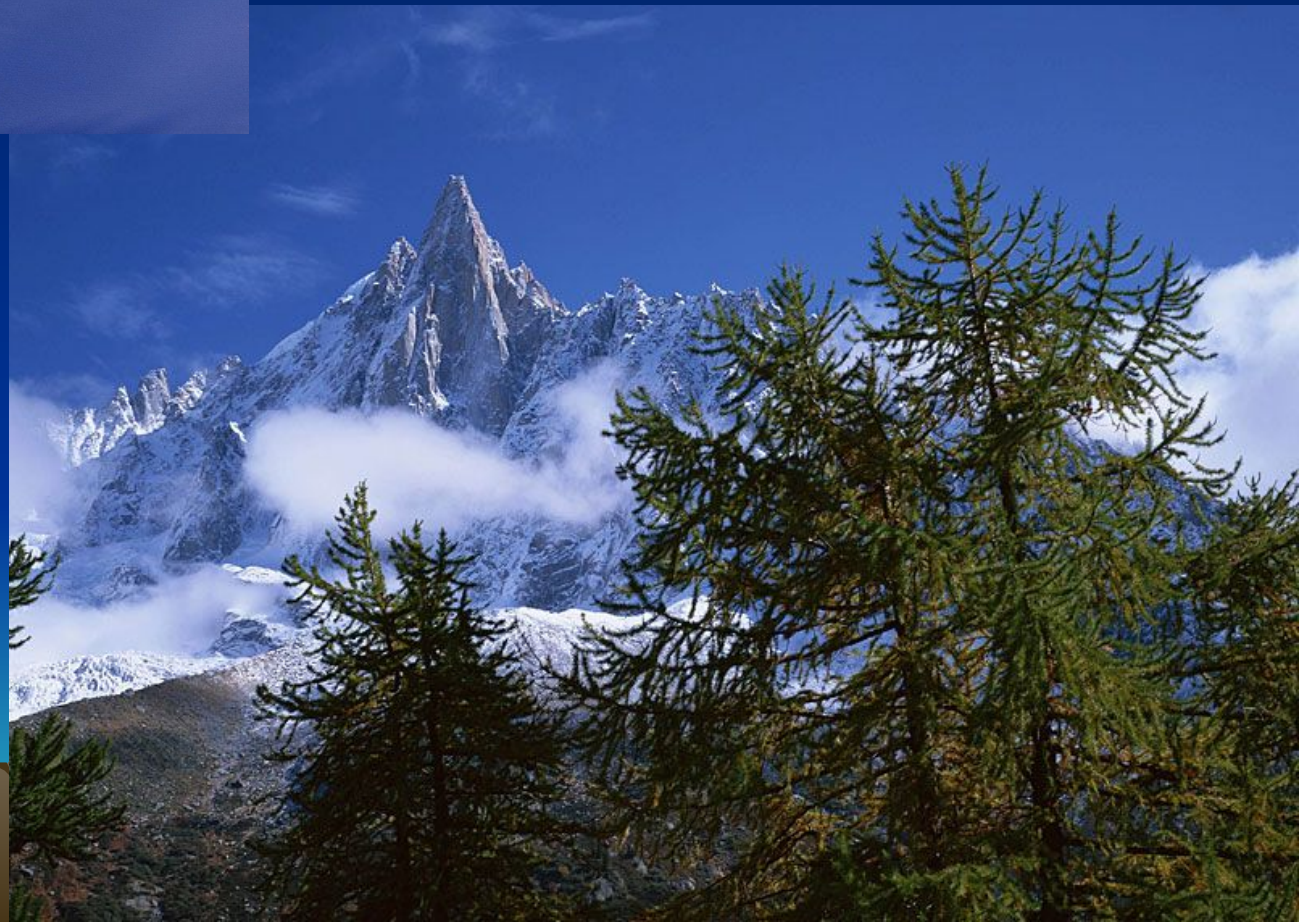

Пещеры, водопады…

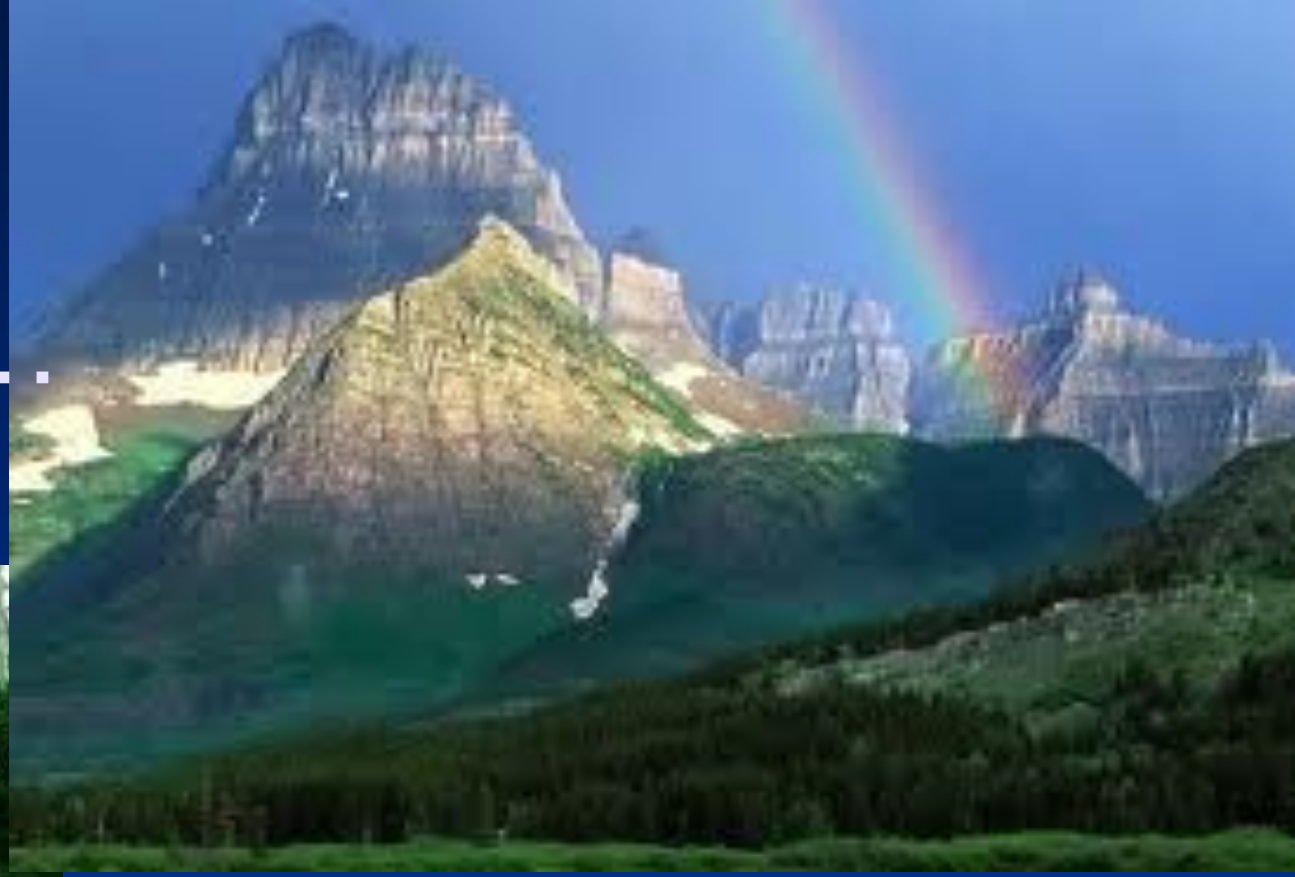

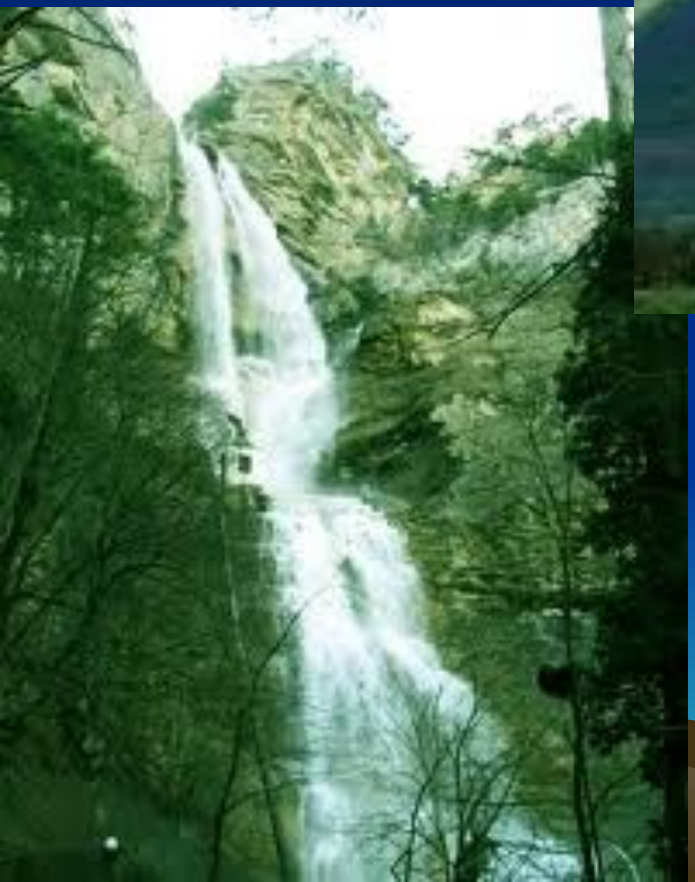

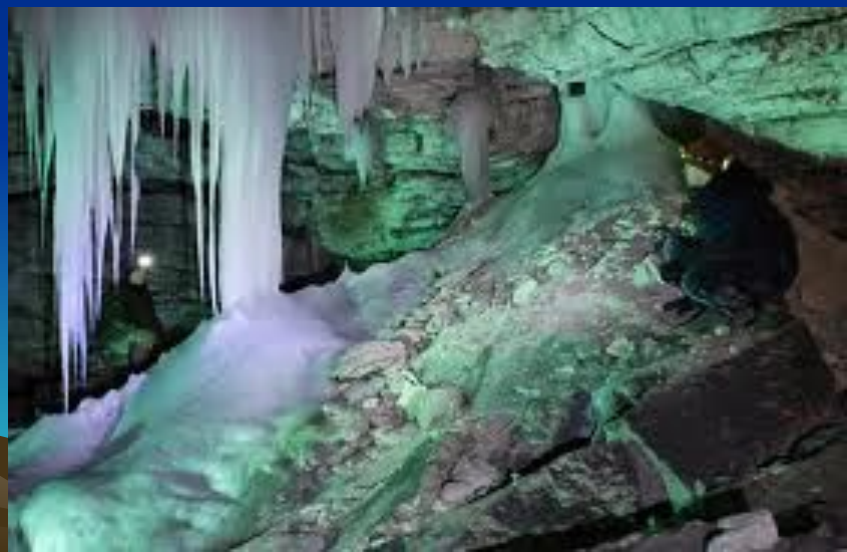

Собери продукты в дорогу

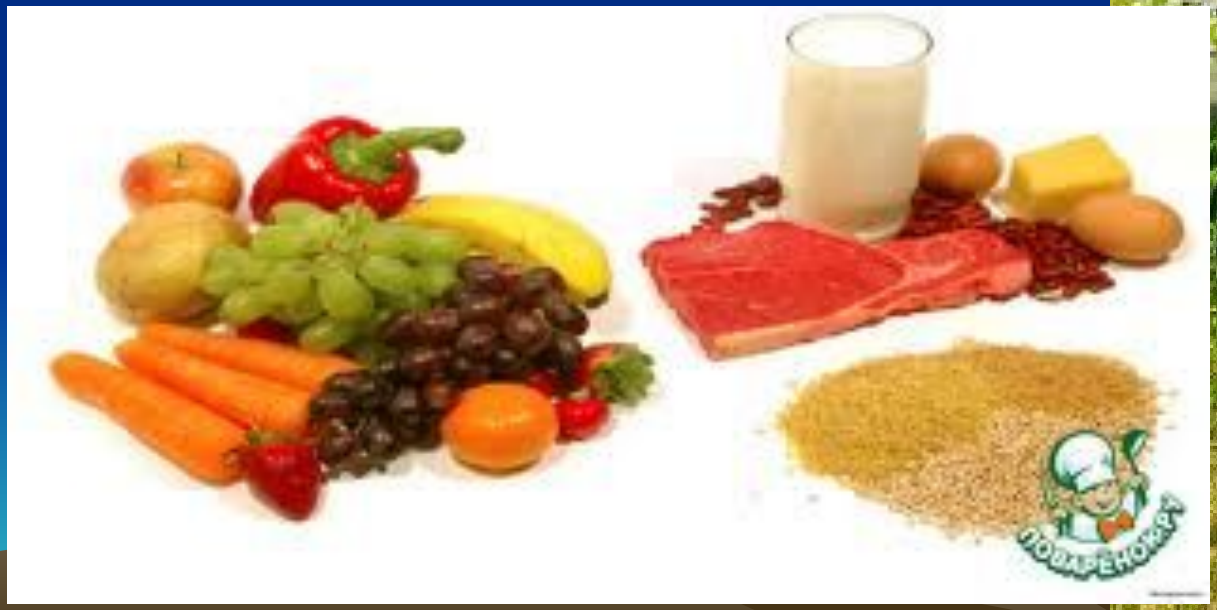

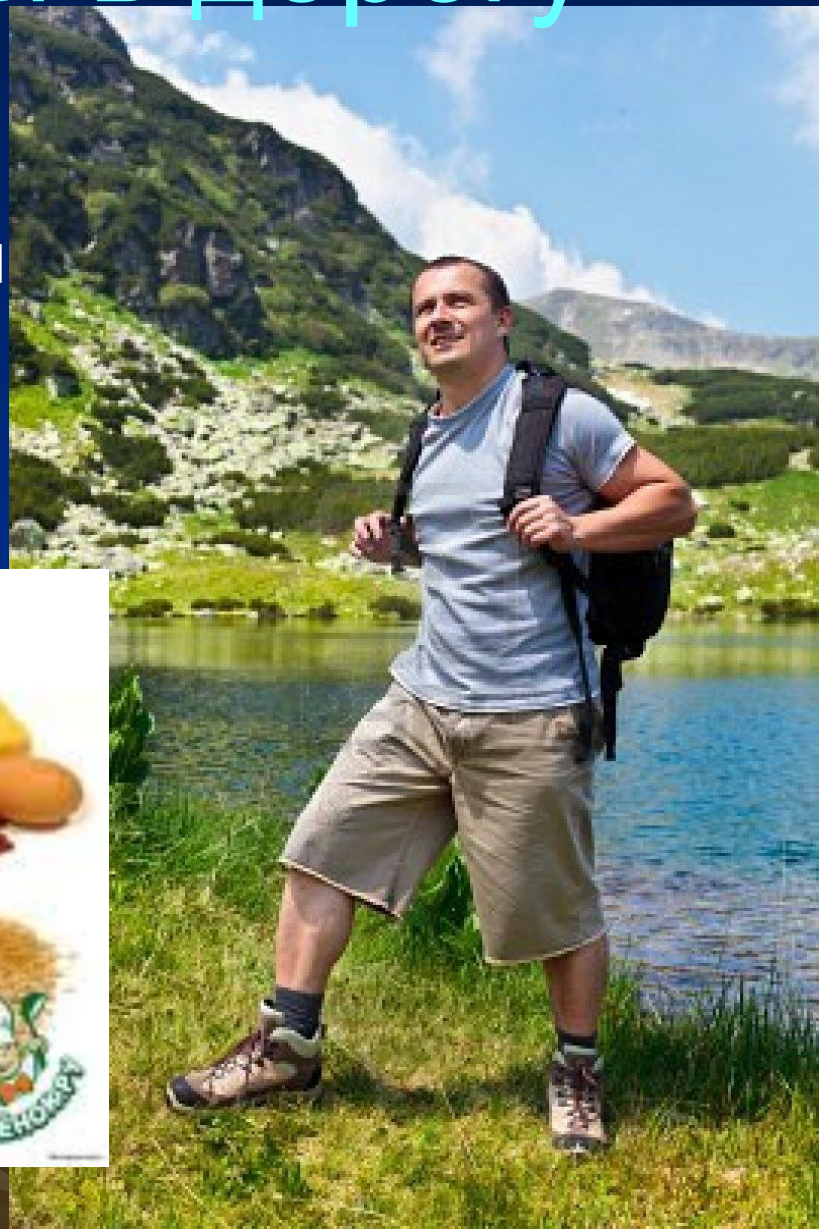

(задание на рабочем листе)

Вам понадобятся стакан, банка и бутылка одинаковой высоты, чайная и столовая ложки, любая крупа и вода.

Нарисуй по клеткам вертолёт

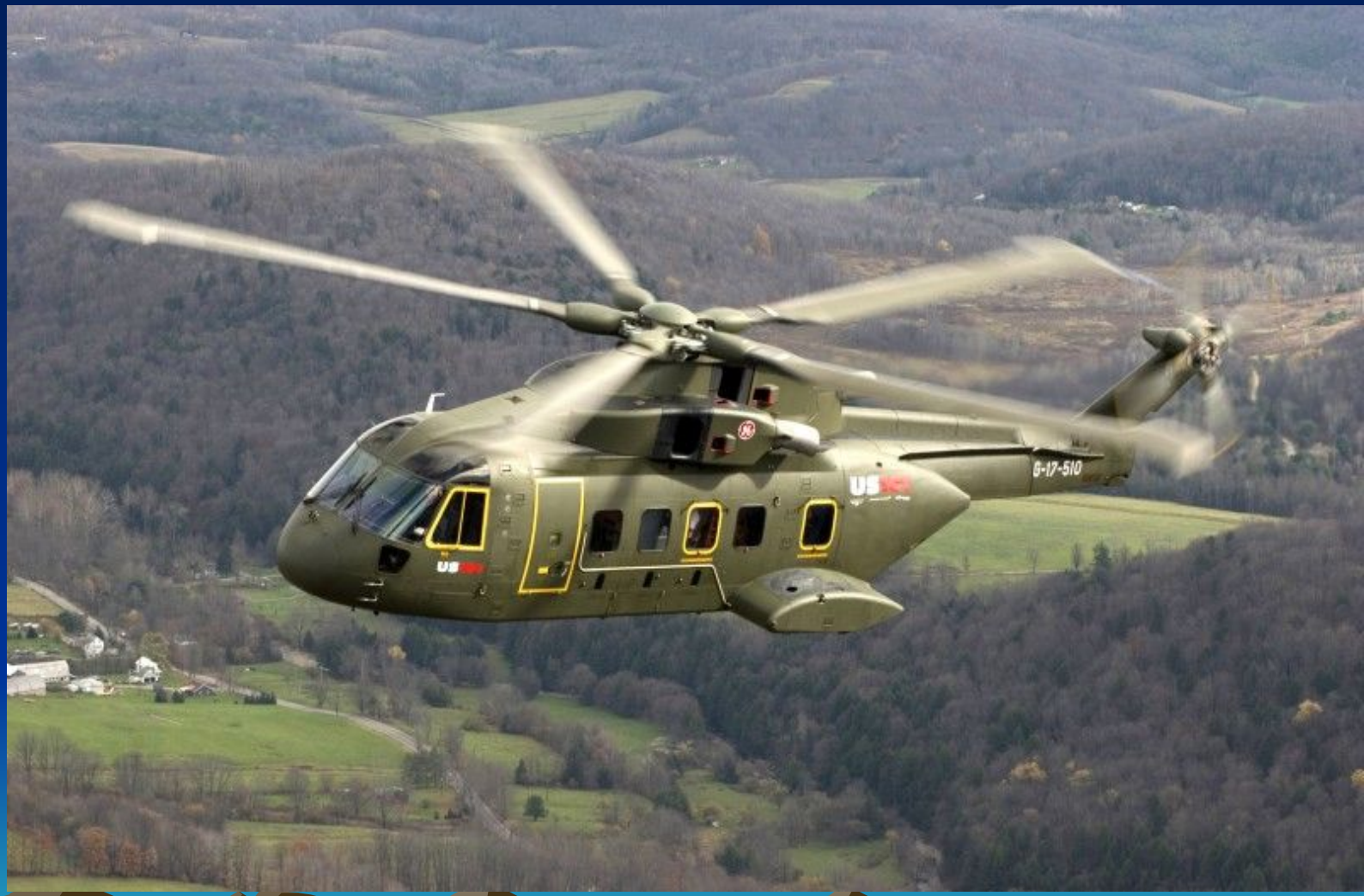

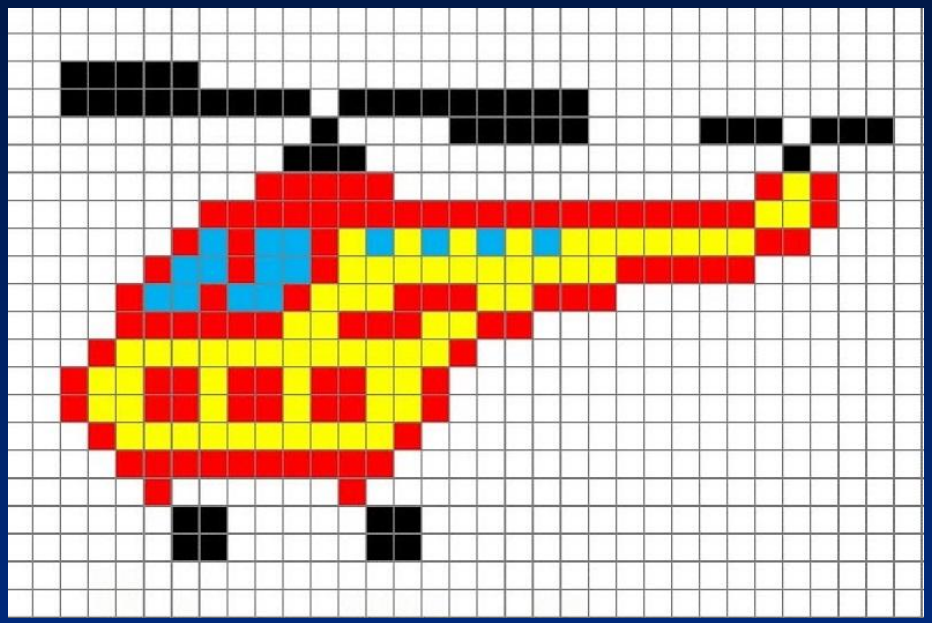

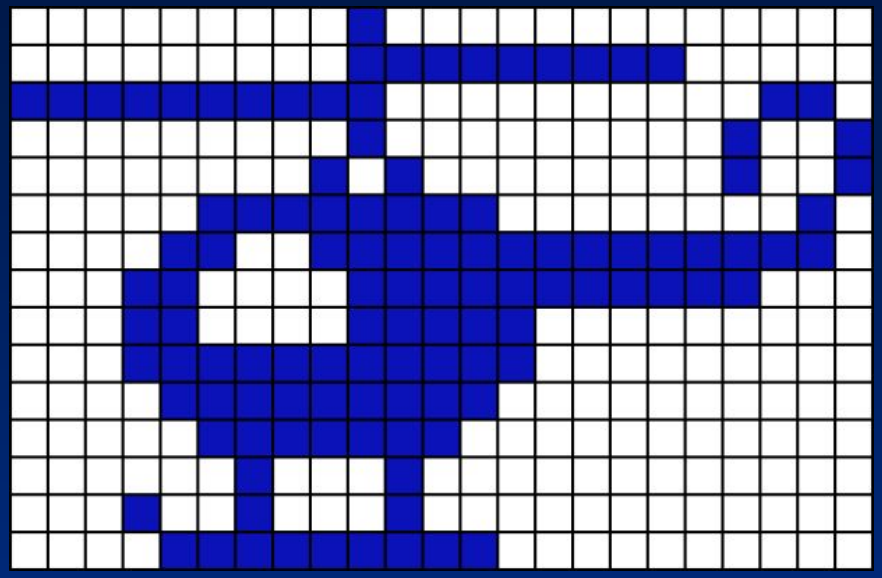

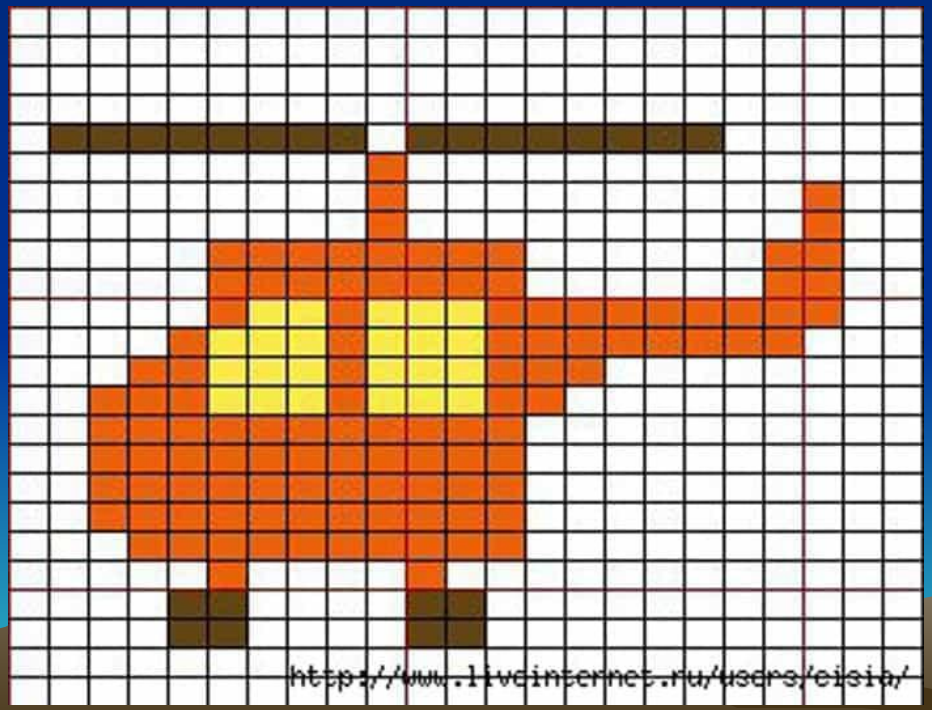
http://www.liveinternet.ru/users/eisia/

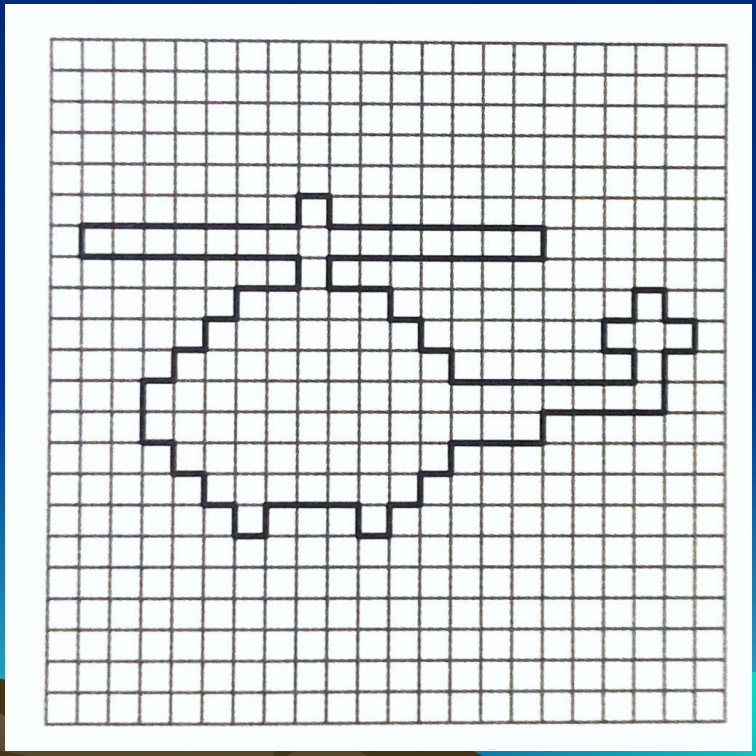

Дома в горах делают из камня

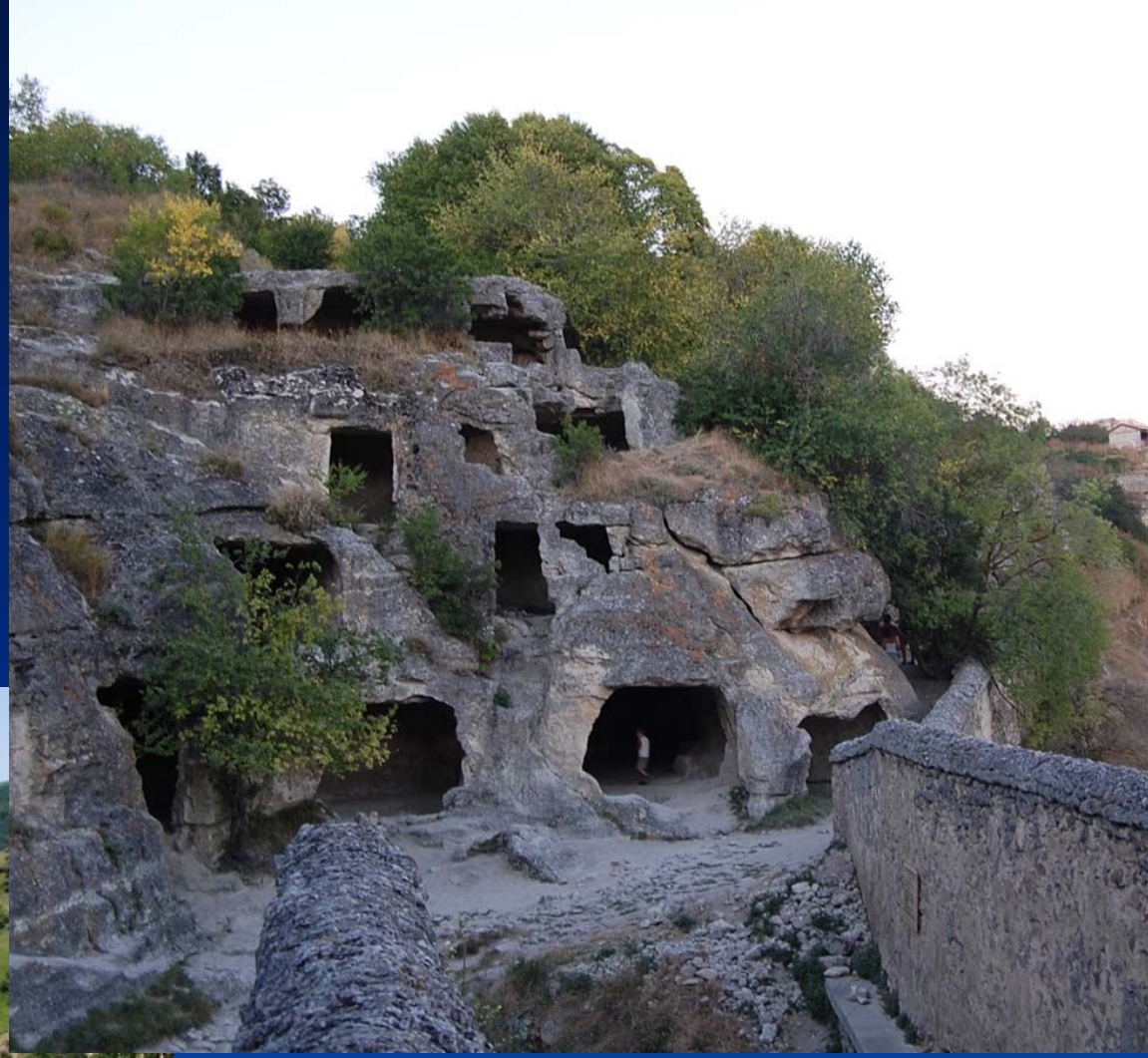

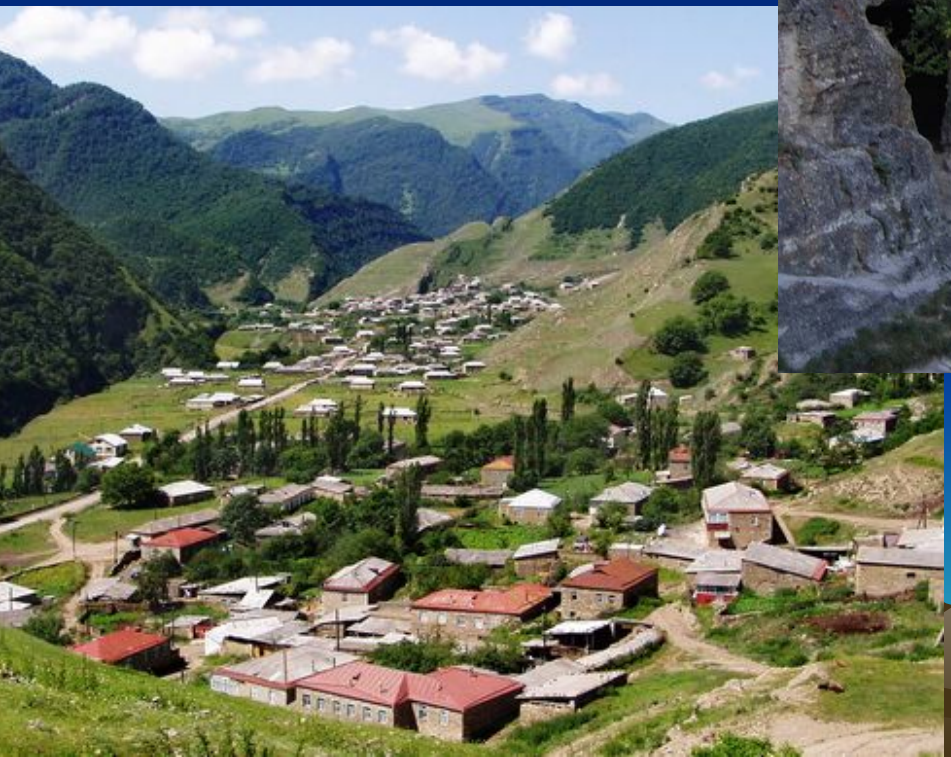

(работа со схемой)

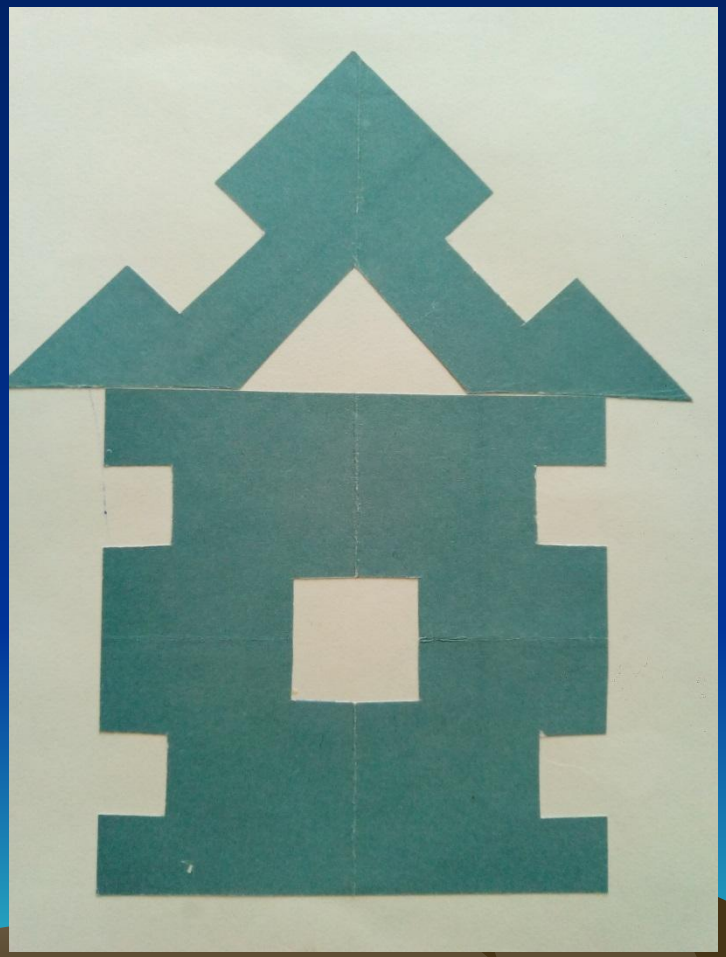

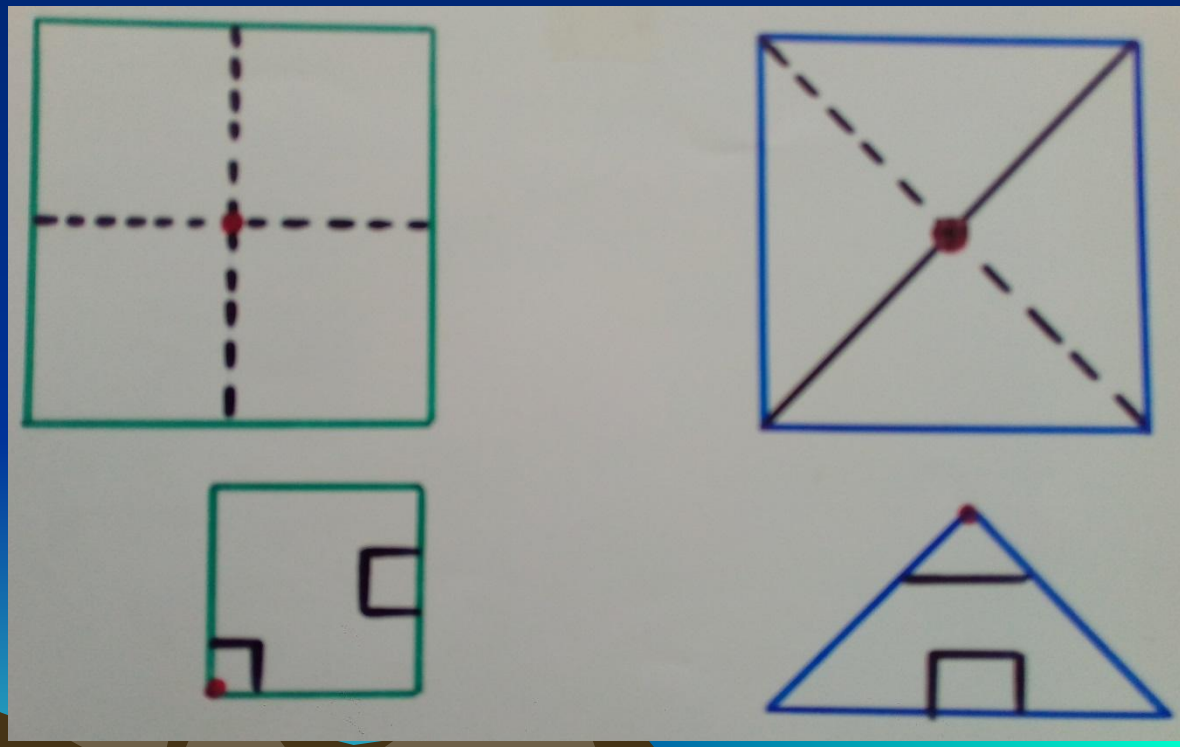

Из двух квадратов цветной бумаги одного размера попробуй сделать такой **ДОМ** в горах. Сплошная линия – ***разрез***, пунктирная – ***сгиб***.

В горах добывают поделочные камни

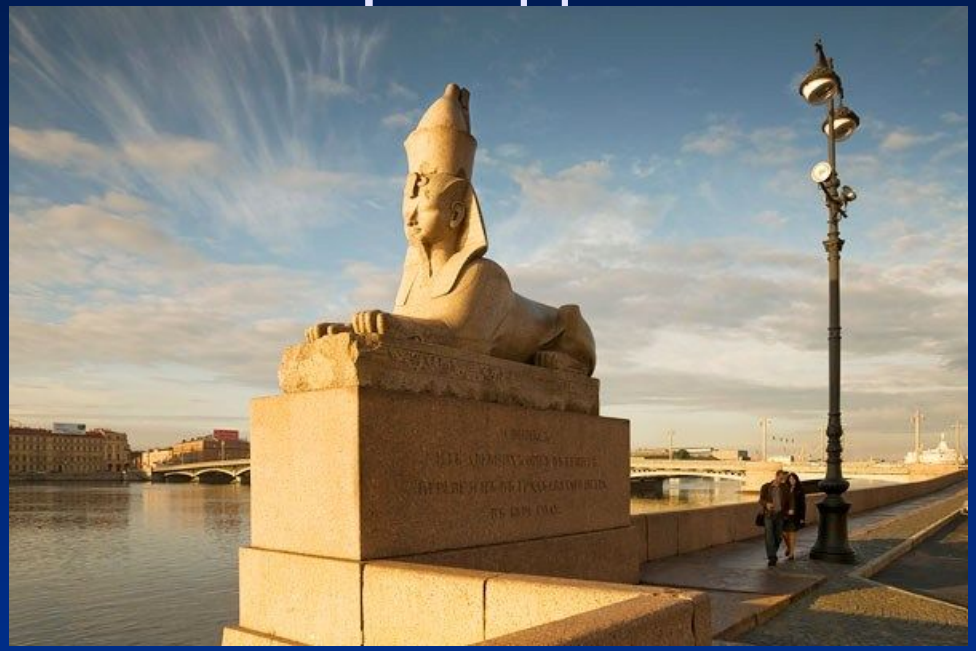

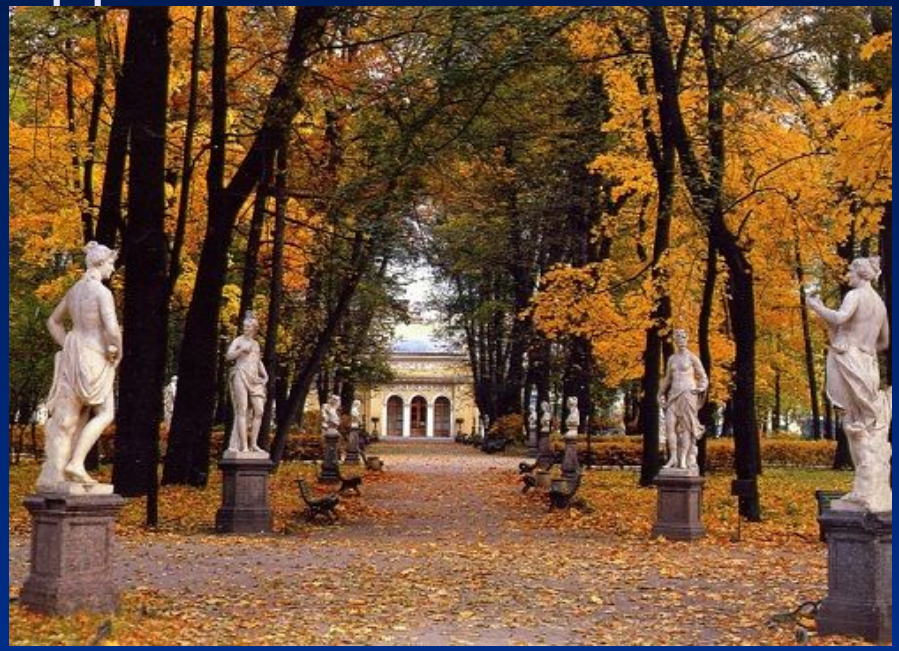

Реши задачу: «На стоянке у карьера стояли 17 машин. После того, как на камнерезную фабрику уехало несколько машин с мрамором, на стоянке осталось 15 машин. Сколько машин увезли камни на фабрику?»

17	-	2	=	15

ПРОВЕРЬ СЕБЯ:

1	5	+	2	=	1	7

Придумай задачу по готовому решению

2	5	+	2	=		