Числа 123.
Знаки: +, -, =.
стр. 28-29

Урок № 12

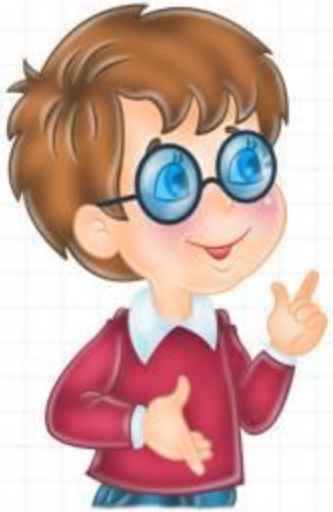

Школа России

Математика 1 класс

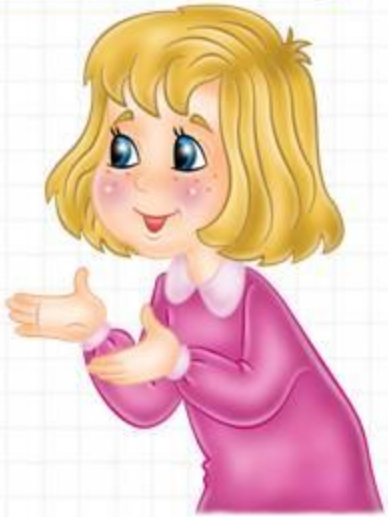

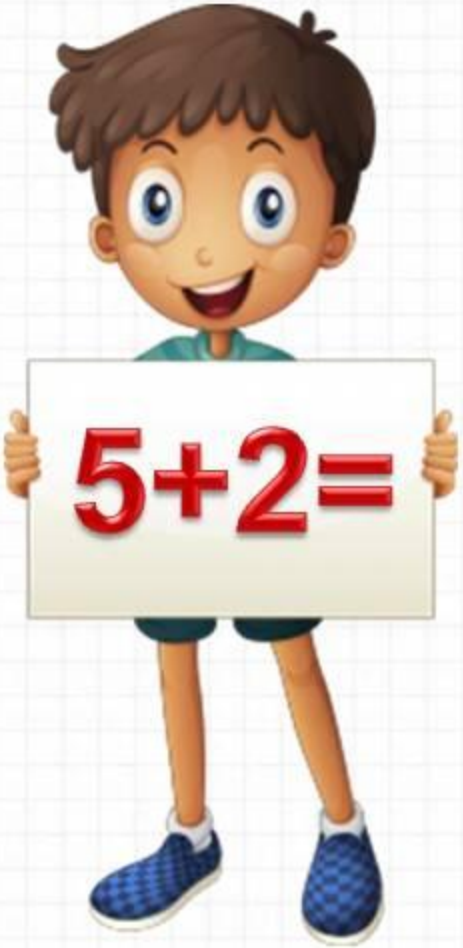

Устный счёт

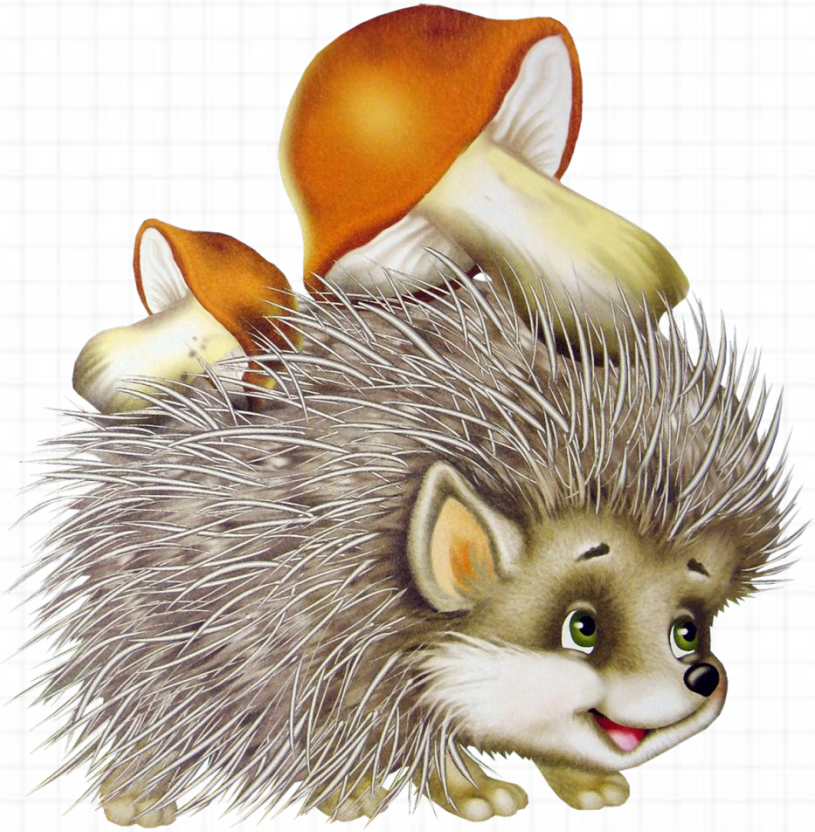

Ёжик по лесу шёл,
На обед грибы нашёл:
Два - под берёзой,
Один – у осины.
Сколько их будет
В плетёной корзине?

3

На забор взлетел петух,
Повстречал ещё там **двух**.
Сколько стало петухов?
У кого ответ готов?

3

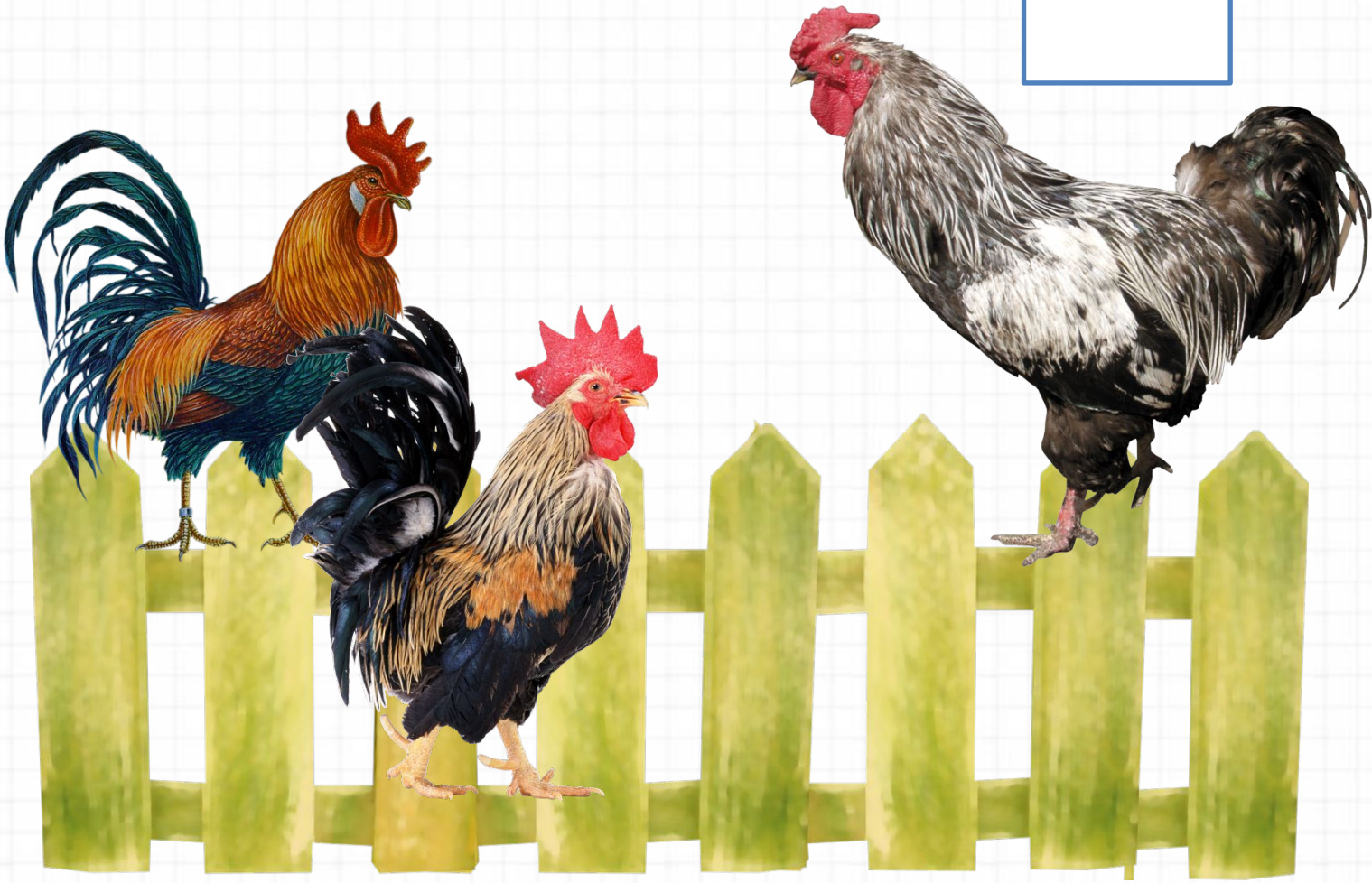

Волк тяжелее зайца. А заяц тяжелее ежа. Кто самый тяжёлый? Кто самый лёгкий?

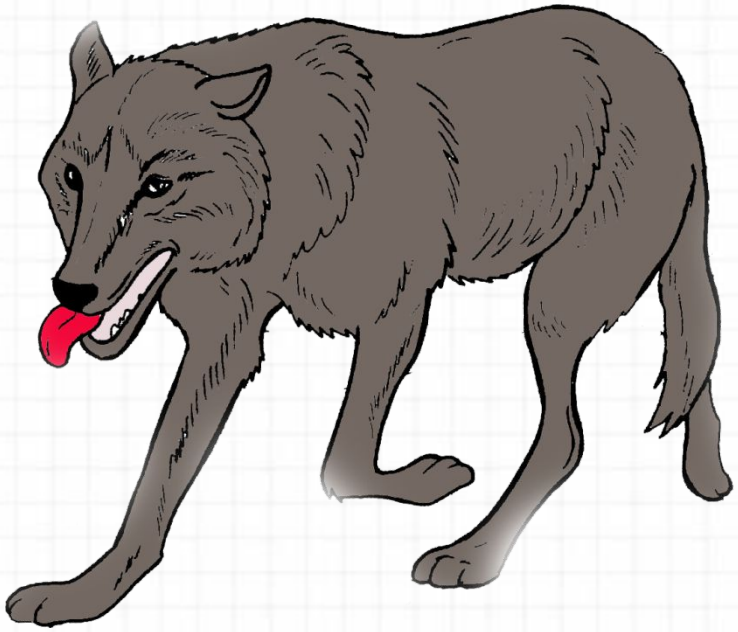

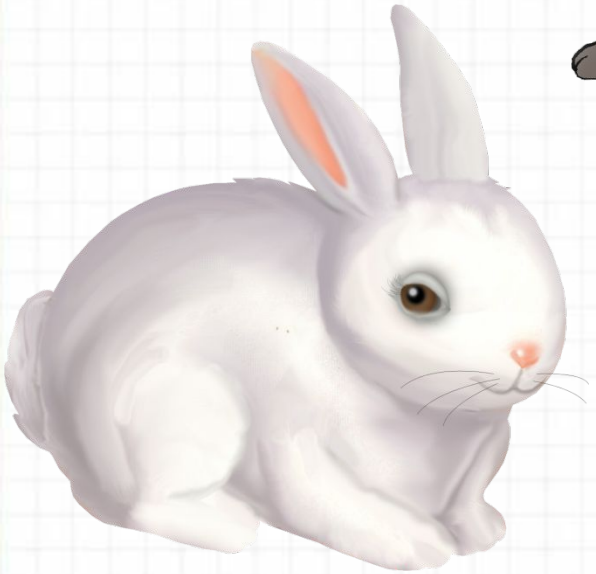

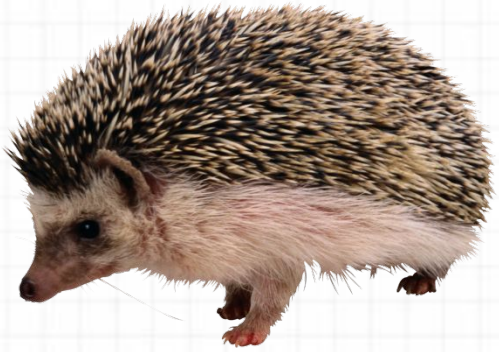

Волк самый тяжёлый.
Ёж самый лёгкий.

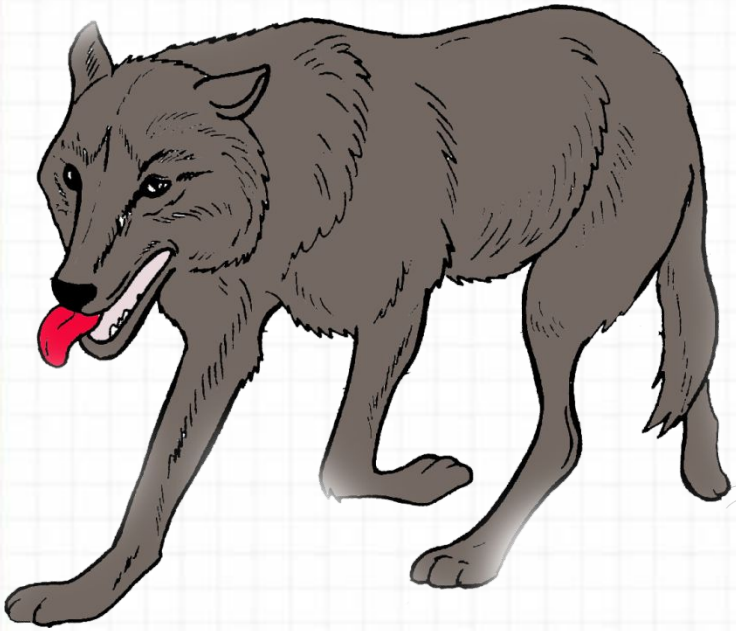

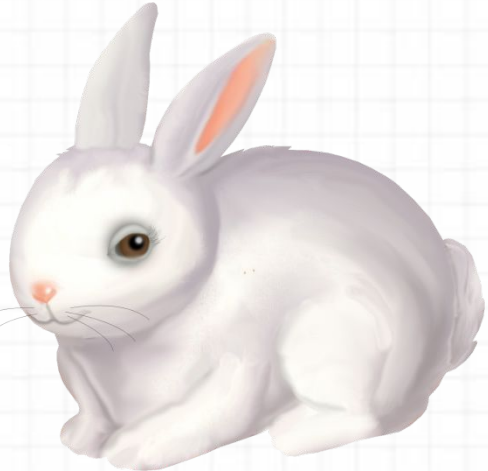

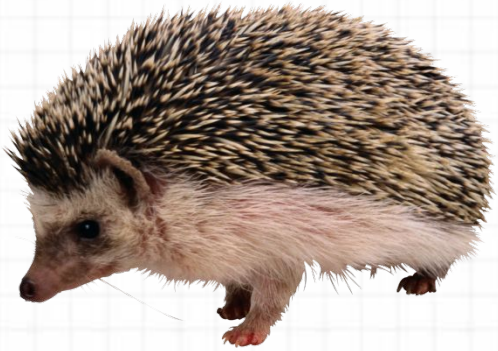

1

2

3

Новый материал

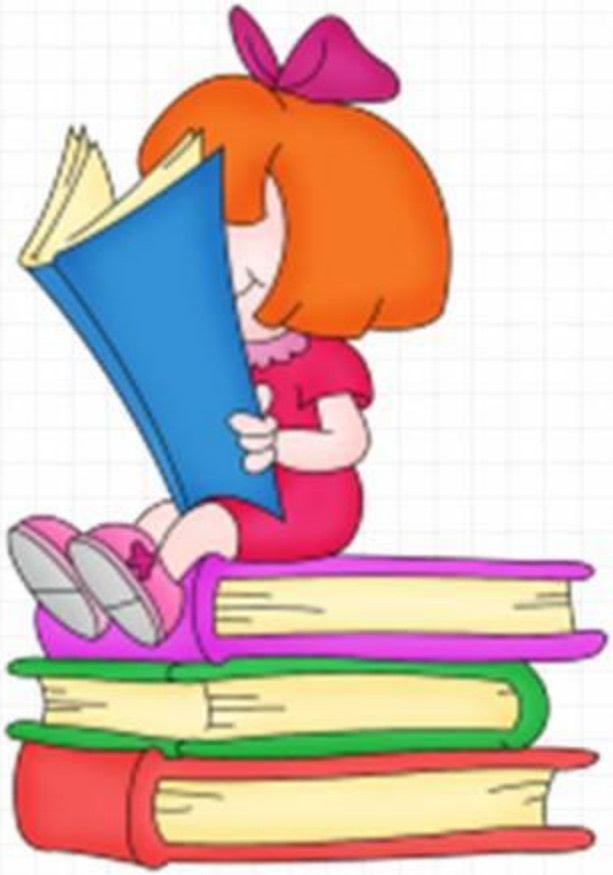

Определи тему урока.

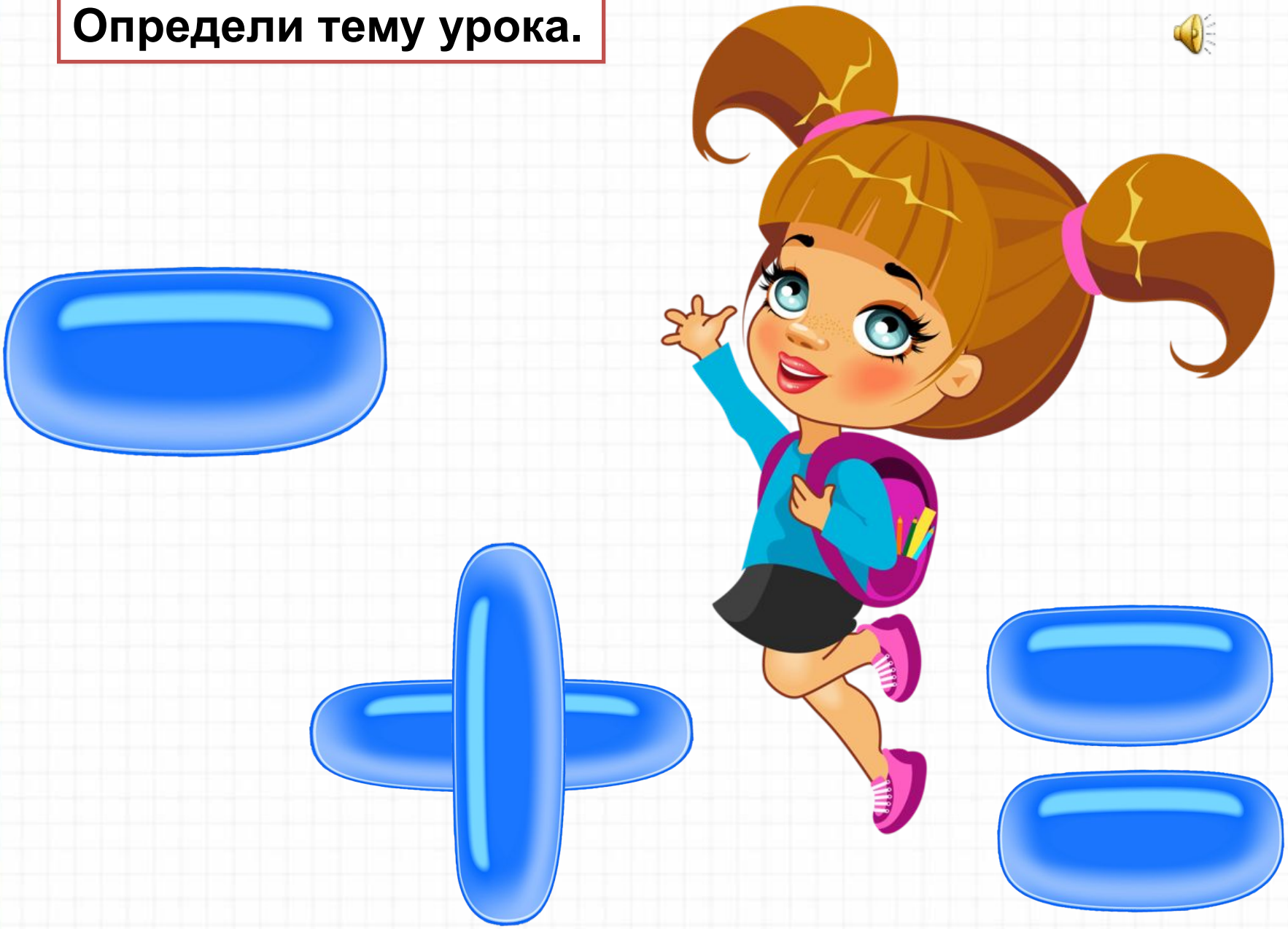

становится больше

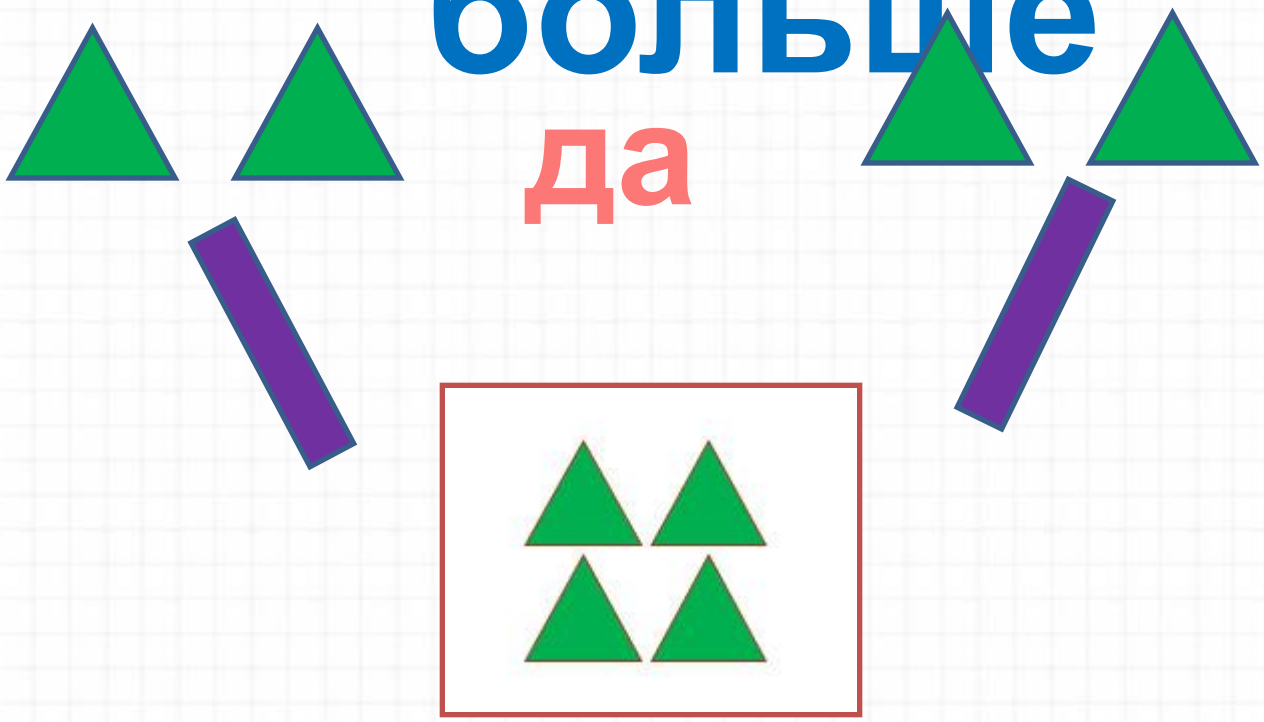

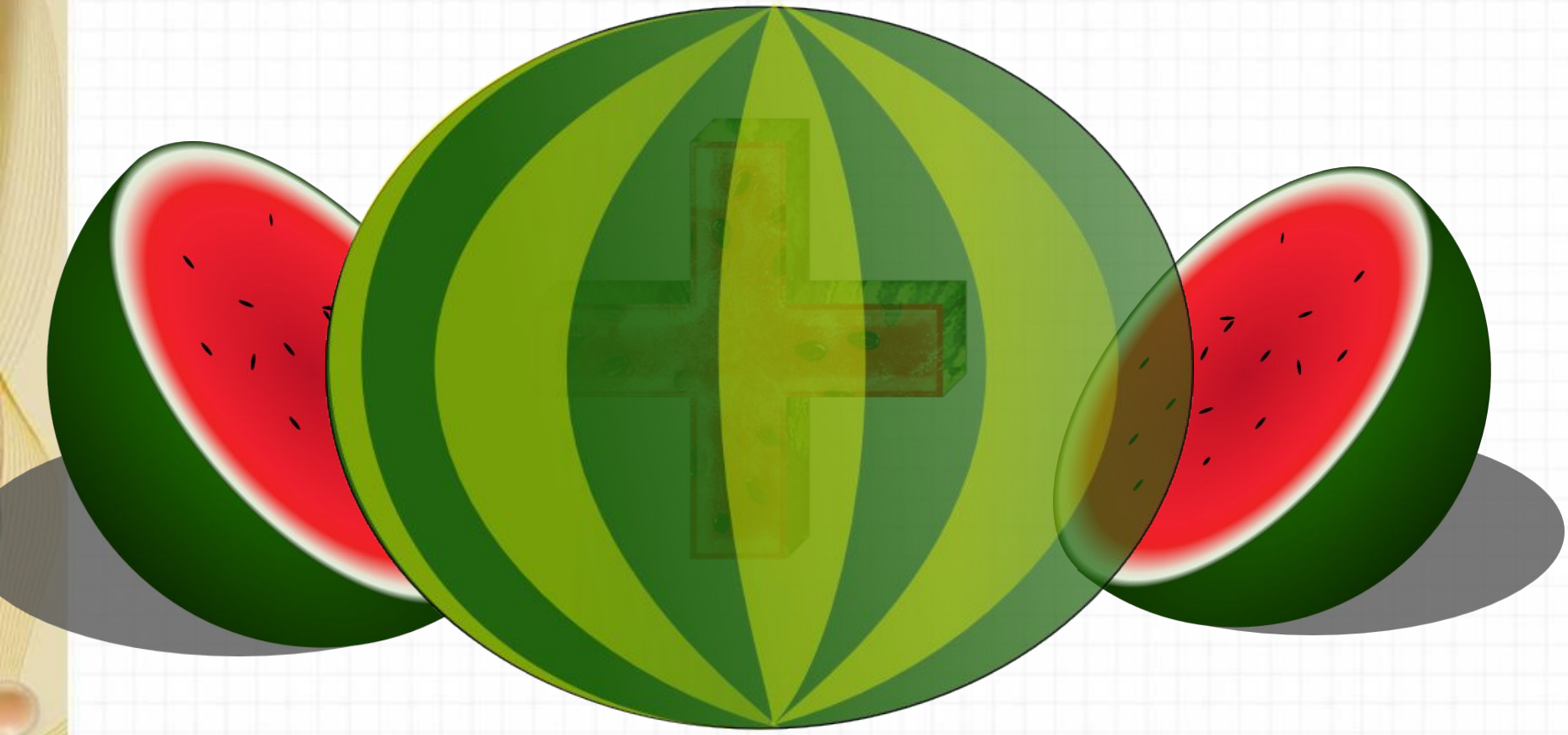

Плюс-знак добрый.
Он всем даёт, прибавляет,
и становится больше.

становится меньше

забрали

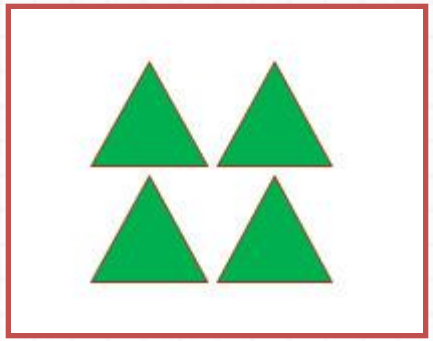

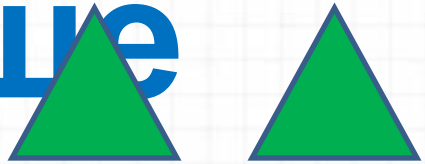

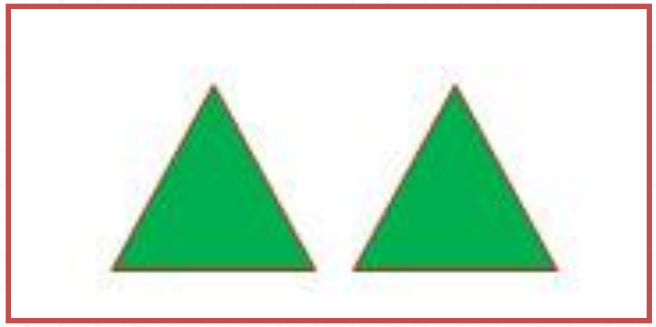

Минус -знак злой.
Он у всех отбирает,
отнимает,
и становится меньше.

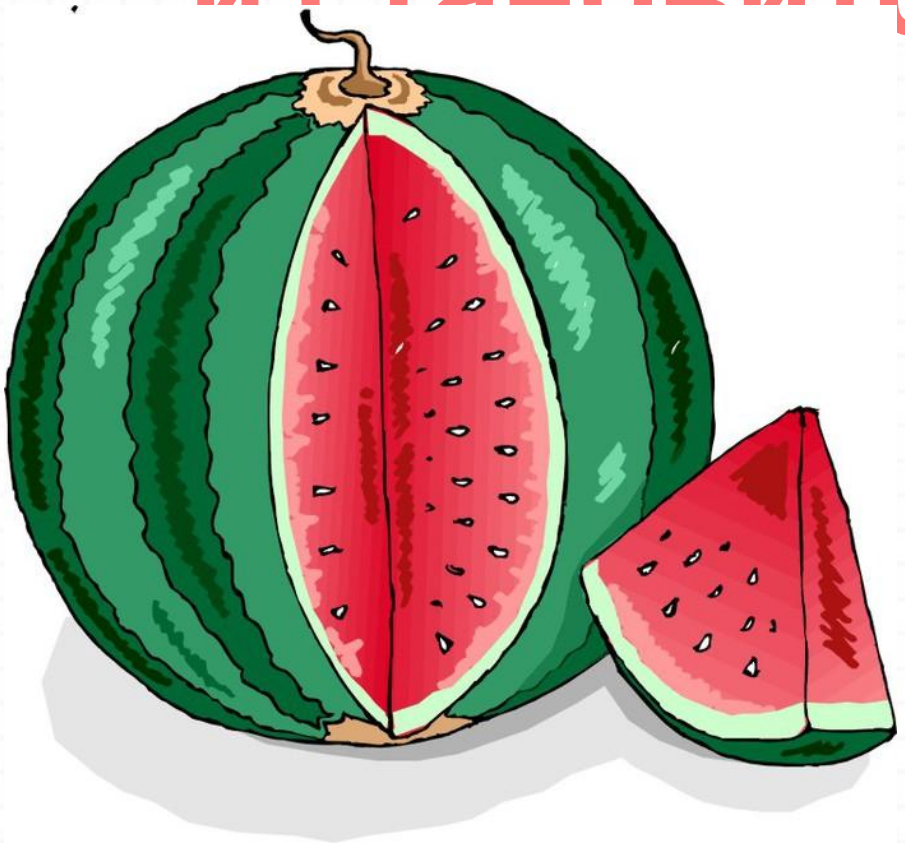

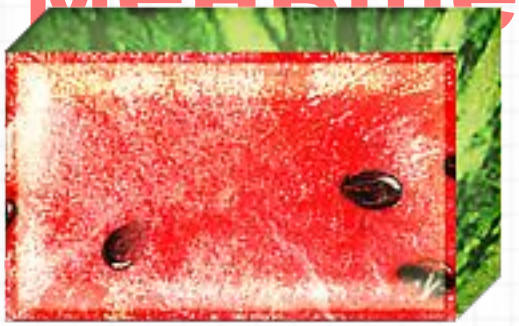

Чтобы записать слово «получится», используют знак «равно».

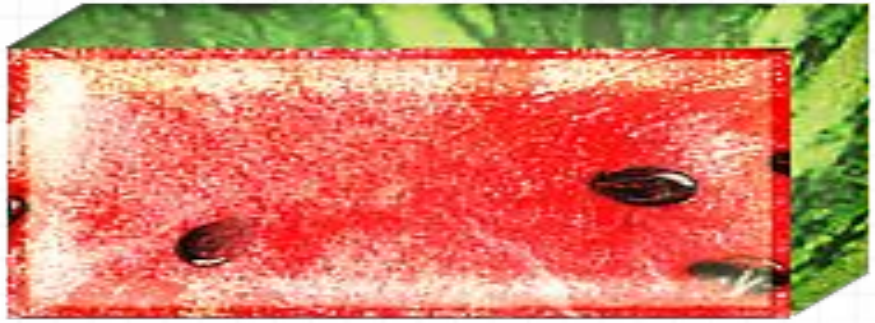

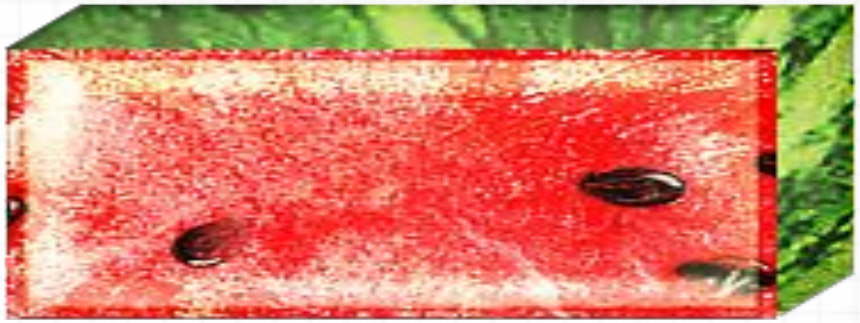

Какой знак нужно поставить?

4 - 1 = 3

4 + 5 = 9

Какой знак нужно поставить?

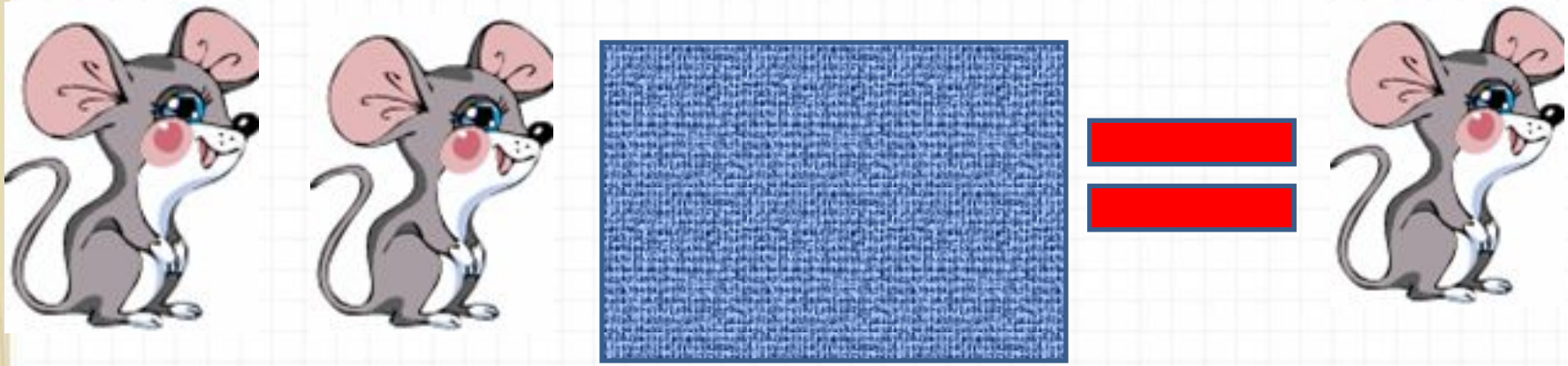

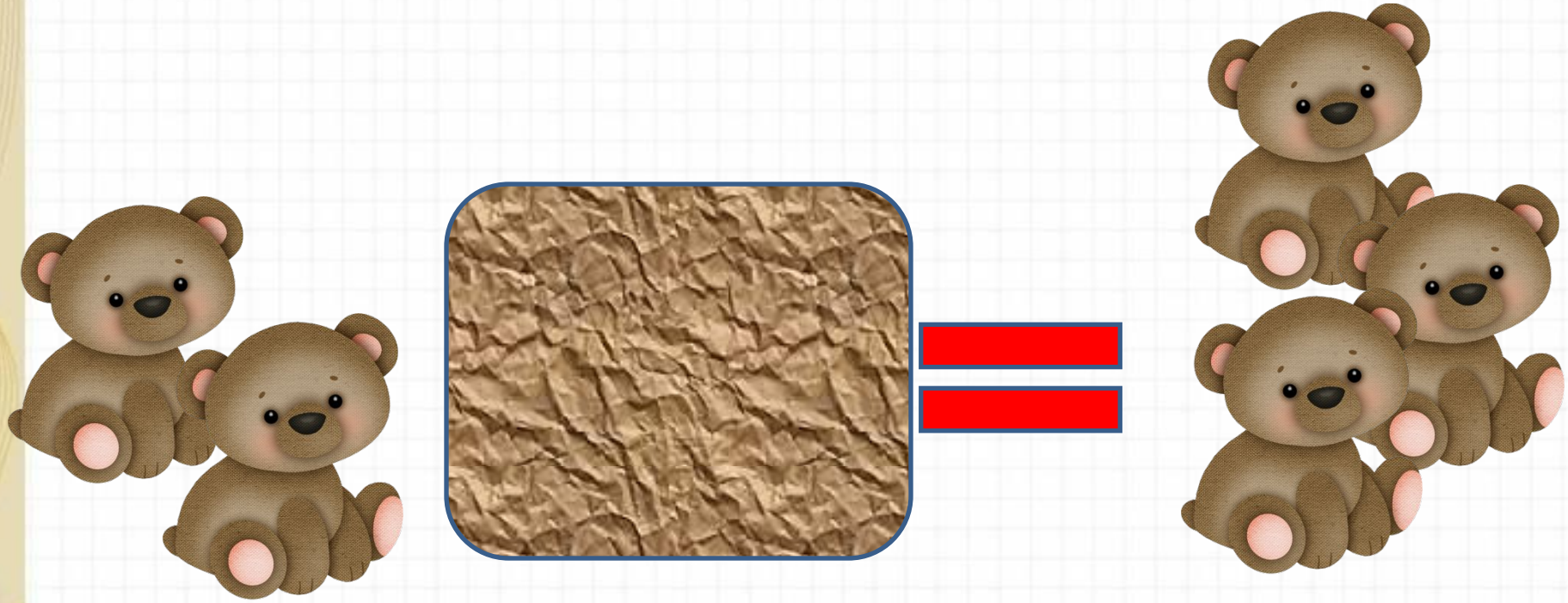

Физкультминутка

Воробьишка потянулся,
Распрямился, встрепенулся.
Головой кивнул три раза,
Подмигнул он правым глазом.
Лапки в стороны развёл.
И по жёрдочке пошёл.
Прогулялся и присел,
Свою песенку запел:
Чик-чирик-чирик-чирик…

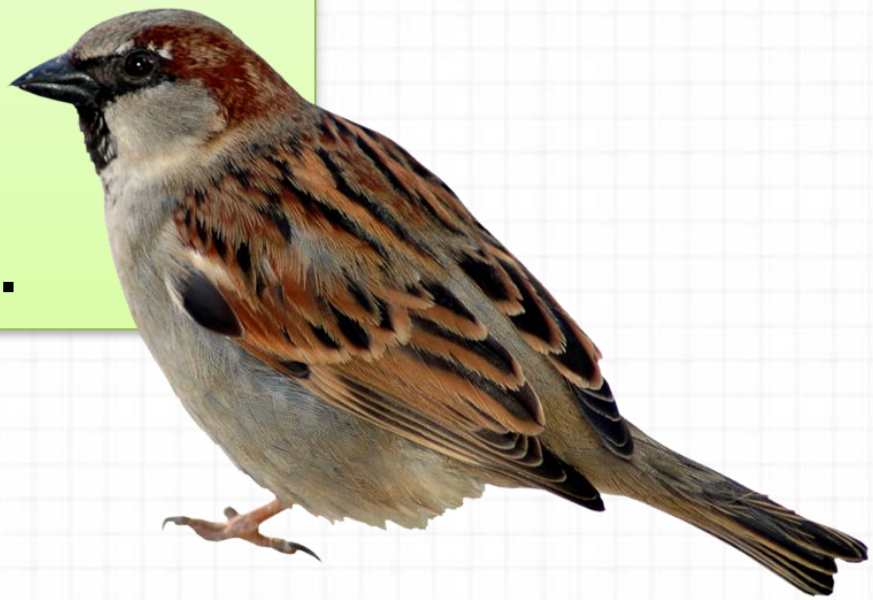

Работа по учебнику

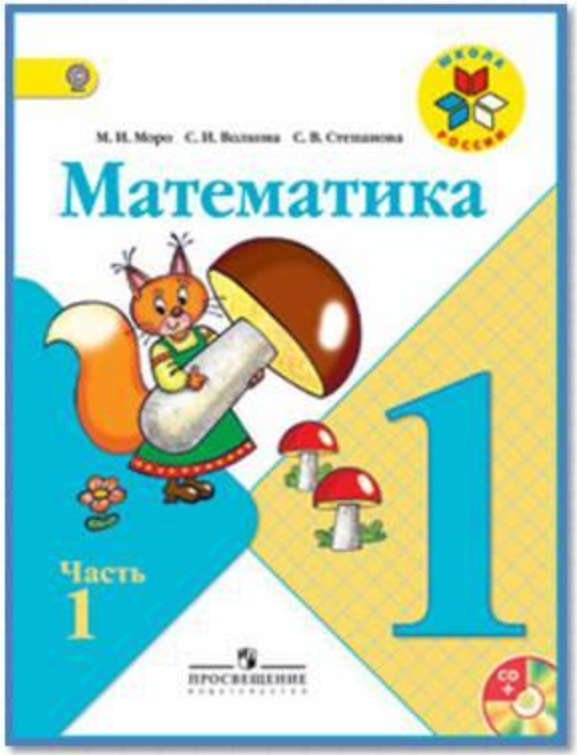

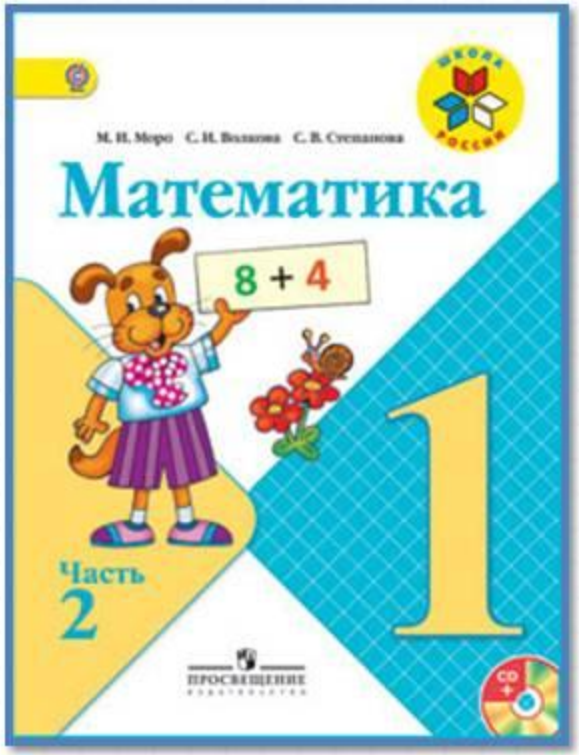

стр. 28 - 29

Один да один будет □.
Два без одного — это □.
Будем учиться выполнять записи с помощью знаков.

+ − =

Сколько было? Что изменилось? Сколько стало?

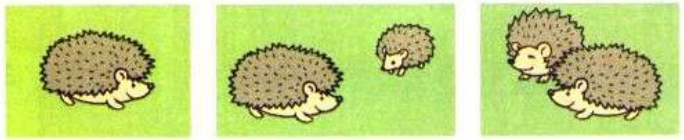

Сначала был 1 ёжик. Потом к нему подбежал ещё 1 ёжик. Всего стало 2 ёжика.

Запись **1 + 1 = 2** читается так:

2 + 1 = 3

«Один плюс один равно двум».

Прочитай запись и составь по ней рассказ.

Сколько было? Что изменилось? Сколько стало?

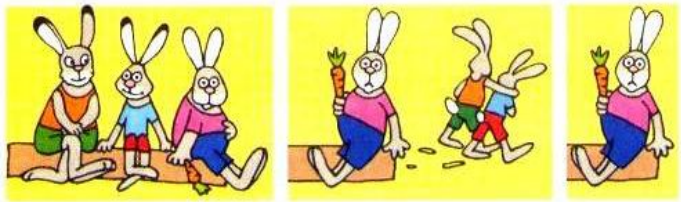

Было 3 зайца. Потом 2 зайца убежали. Остался 1 заяц.

Запись **3 − 2 = 1** читается так:

2 − 1 = 1

«Три минус два равно одному».

Прочитай запись и составь по ней рассказ.

Сколько было? Что изменилось? Сколько стало?

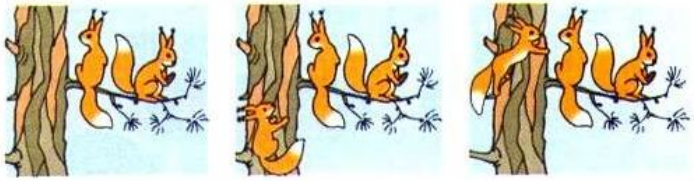

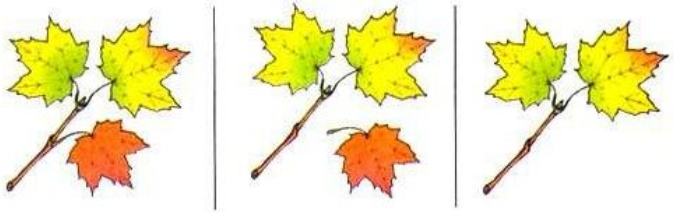

Рассмотри схему, составленную по этим рисункам. Объясни, что обозначают синие кружки́, красные кружки́. Дополни запись числом и прочитай её.

Рассмотри рисунки и схему 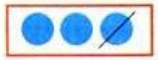 .

Дополни запись и прочитай её. □ − □ = □
Составь свой рассказ по картинке, схеме и записи.

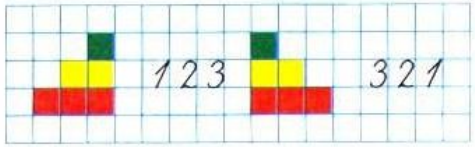

Дополни записи числами и прочитай их.

2 + □ = 3 □ − 1 = 1

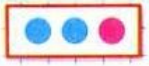

СХЕМА:

ЗАПИСЬ:

2 + 1 = □

НАЧЕРТИ И РАСКРАСЬ:

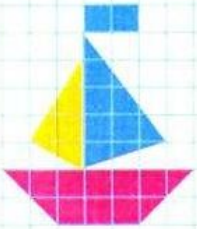

Откройте тетрадочки в клеточку. Выполните задания по образцу (см. следующий слайд)

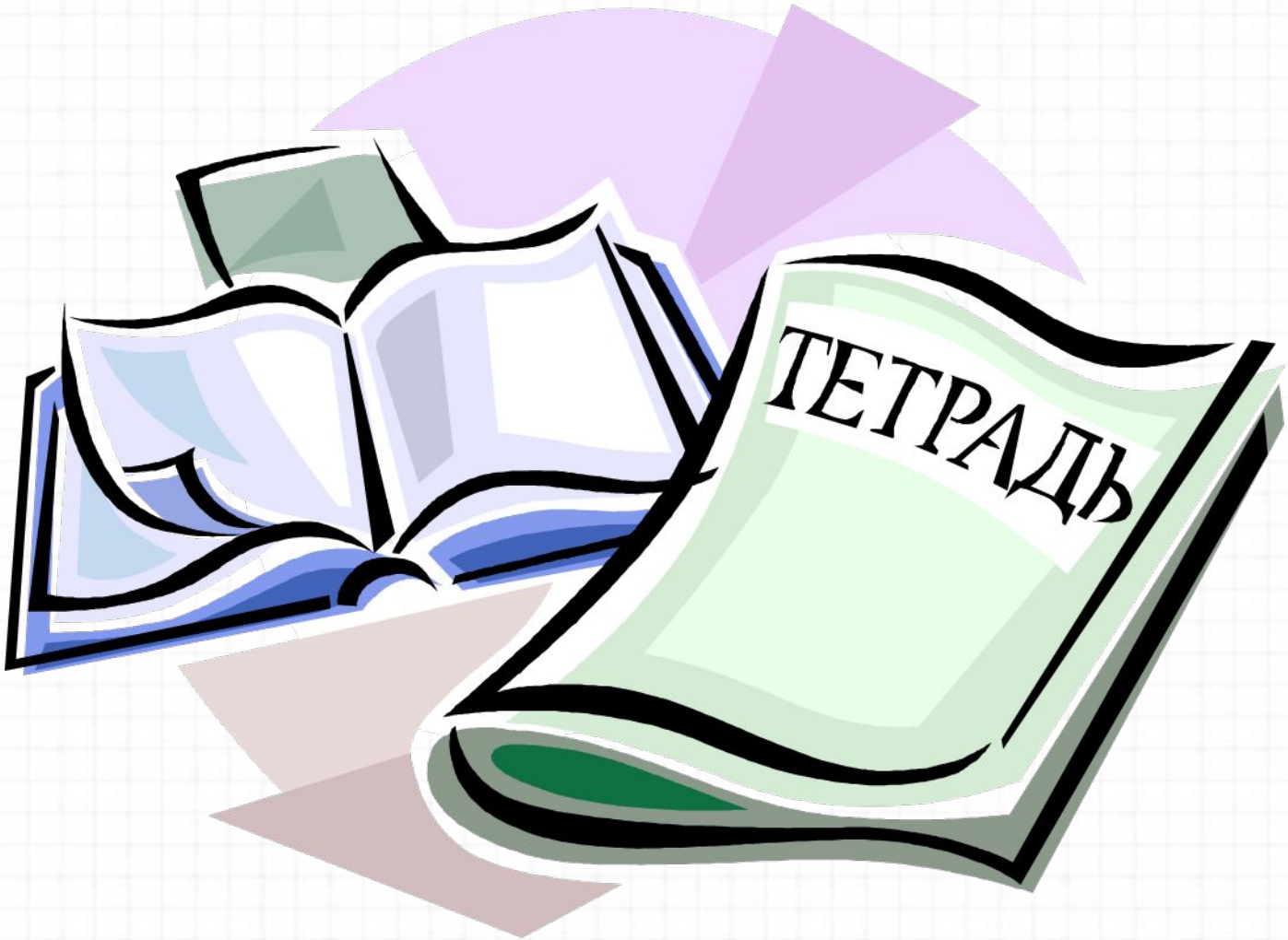

Пропиши цифры и знаки

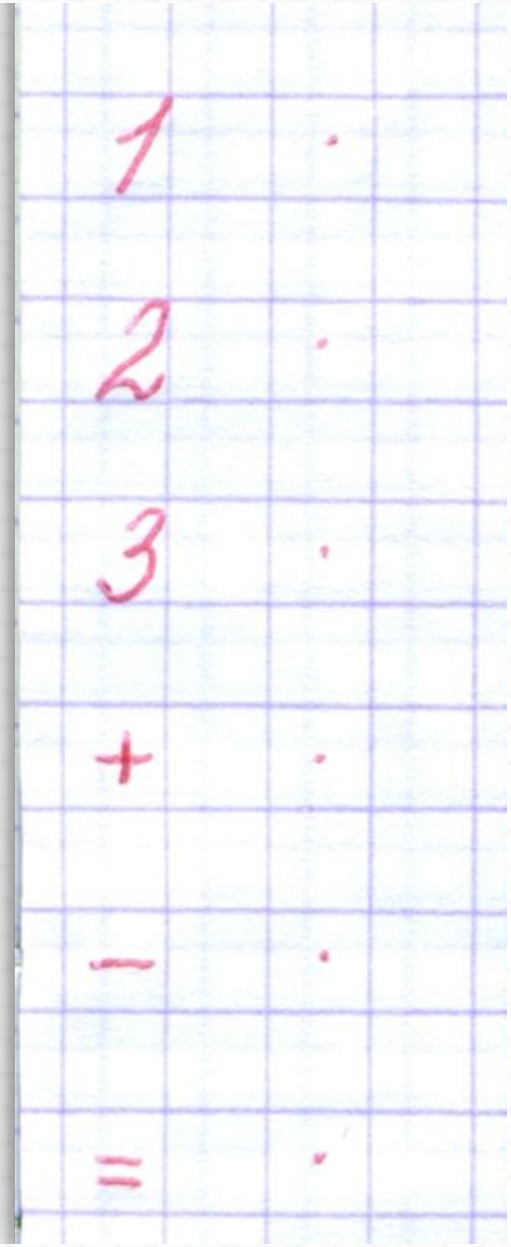

Запиши в тетрадь и сосчитай

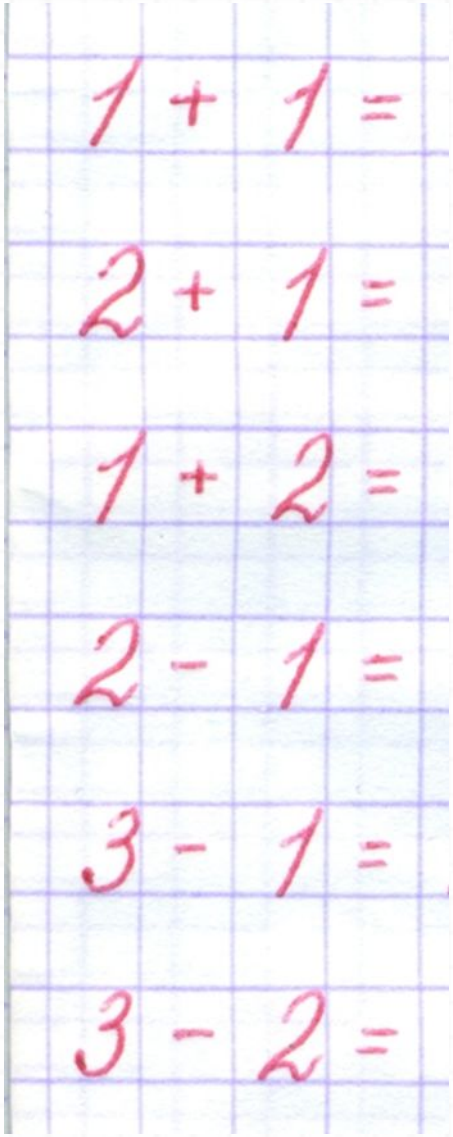

Задания на смекалку

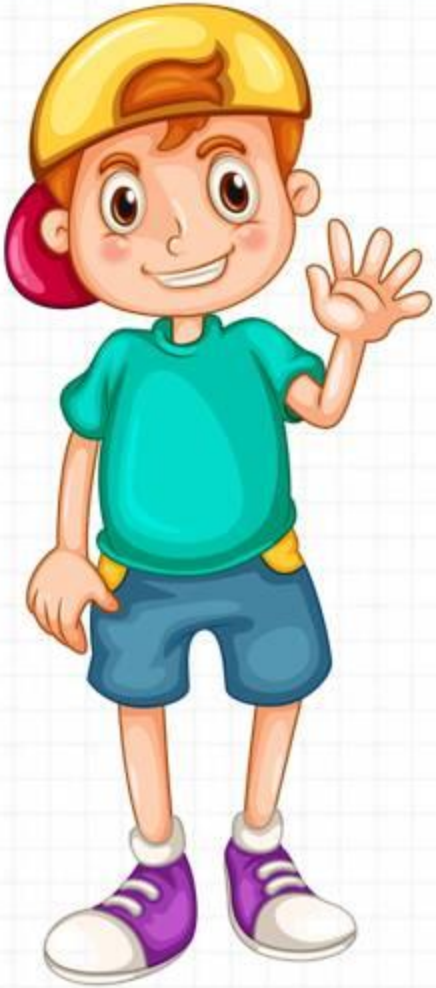

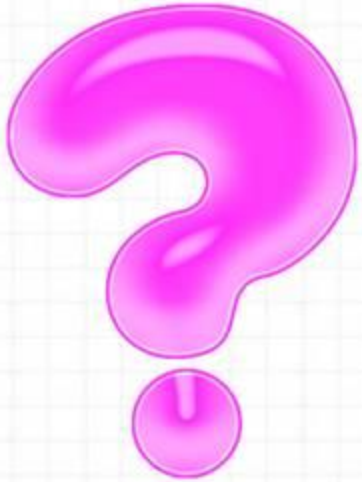

Разгадай ребусы.

ПО 2 Л

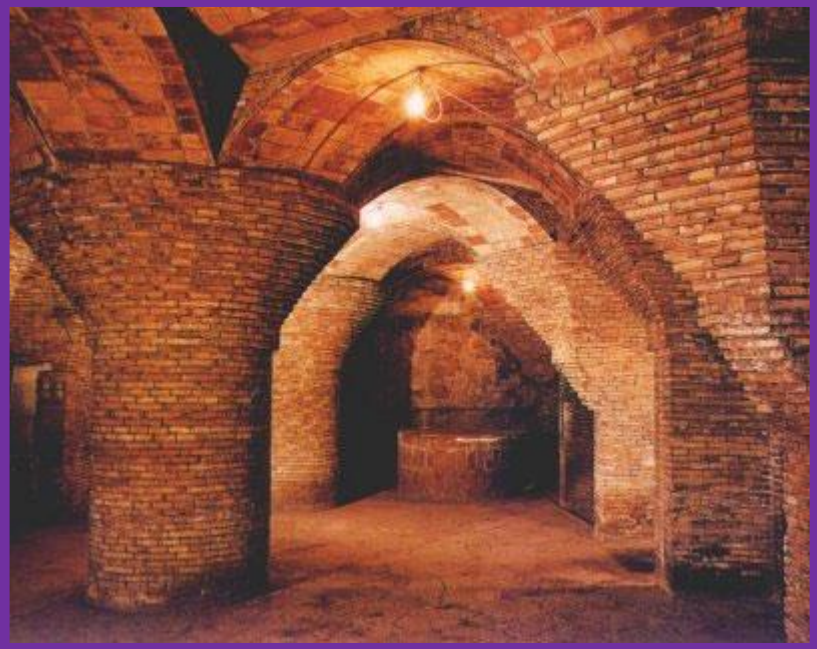

подвал

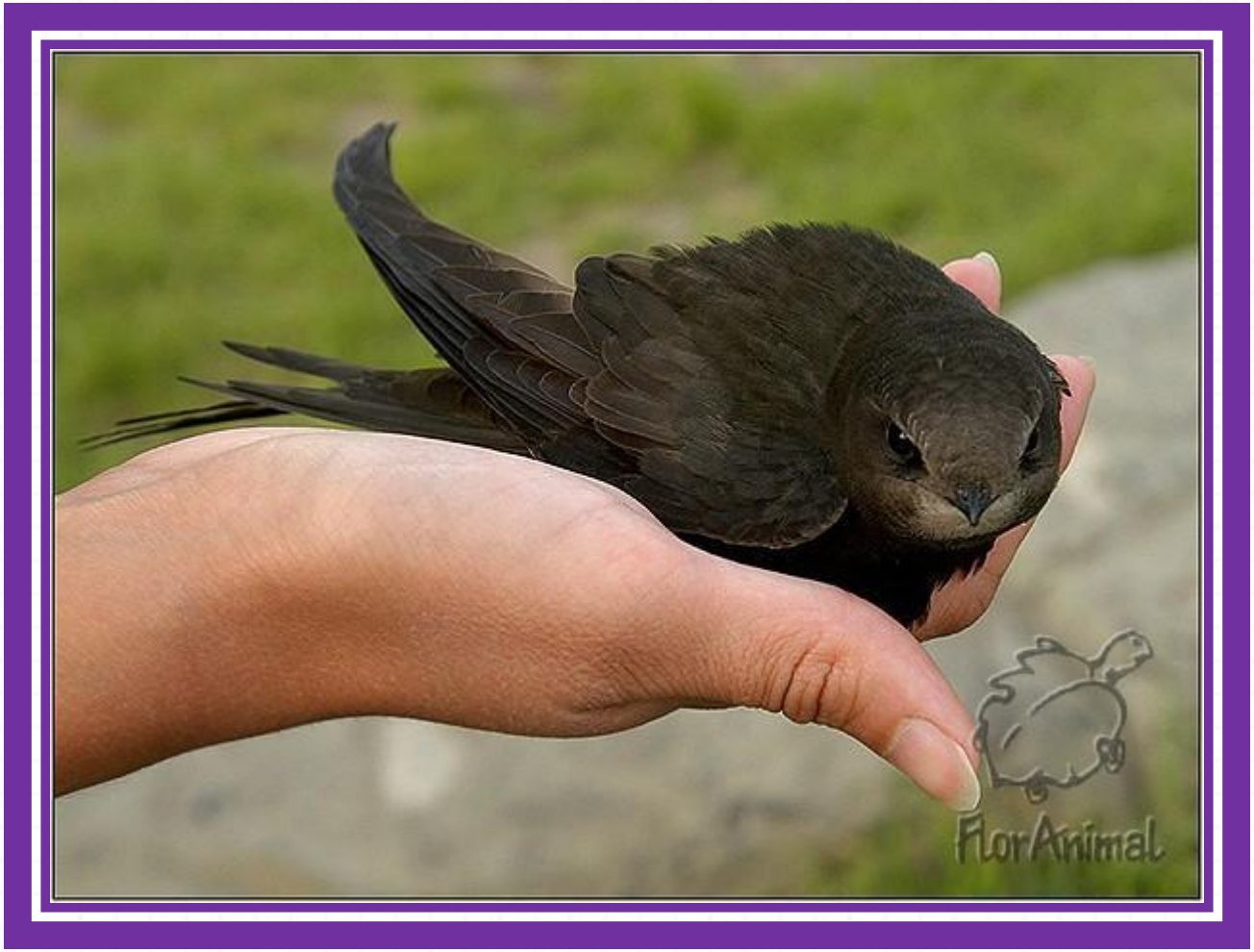

стриж

Какой знак поставим?

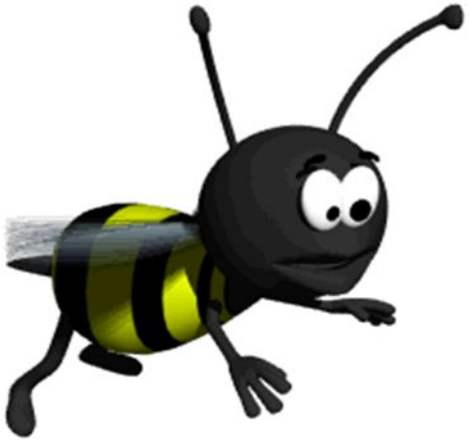

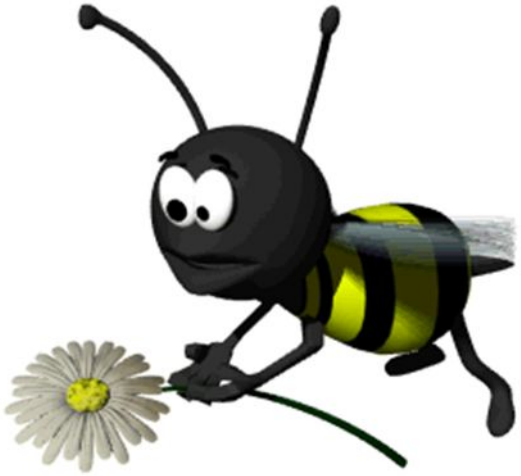

1+1=2

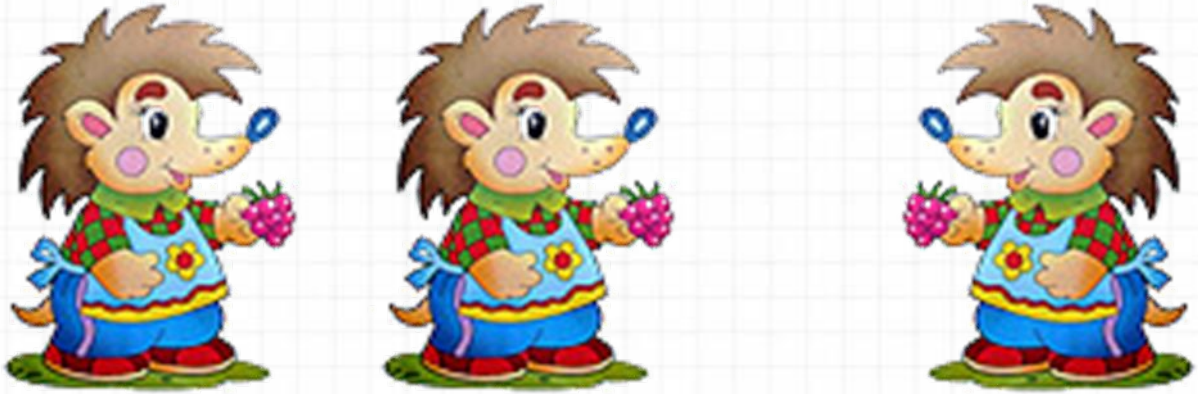

$$2 + 1 = 3$$

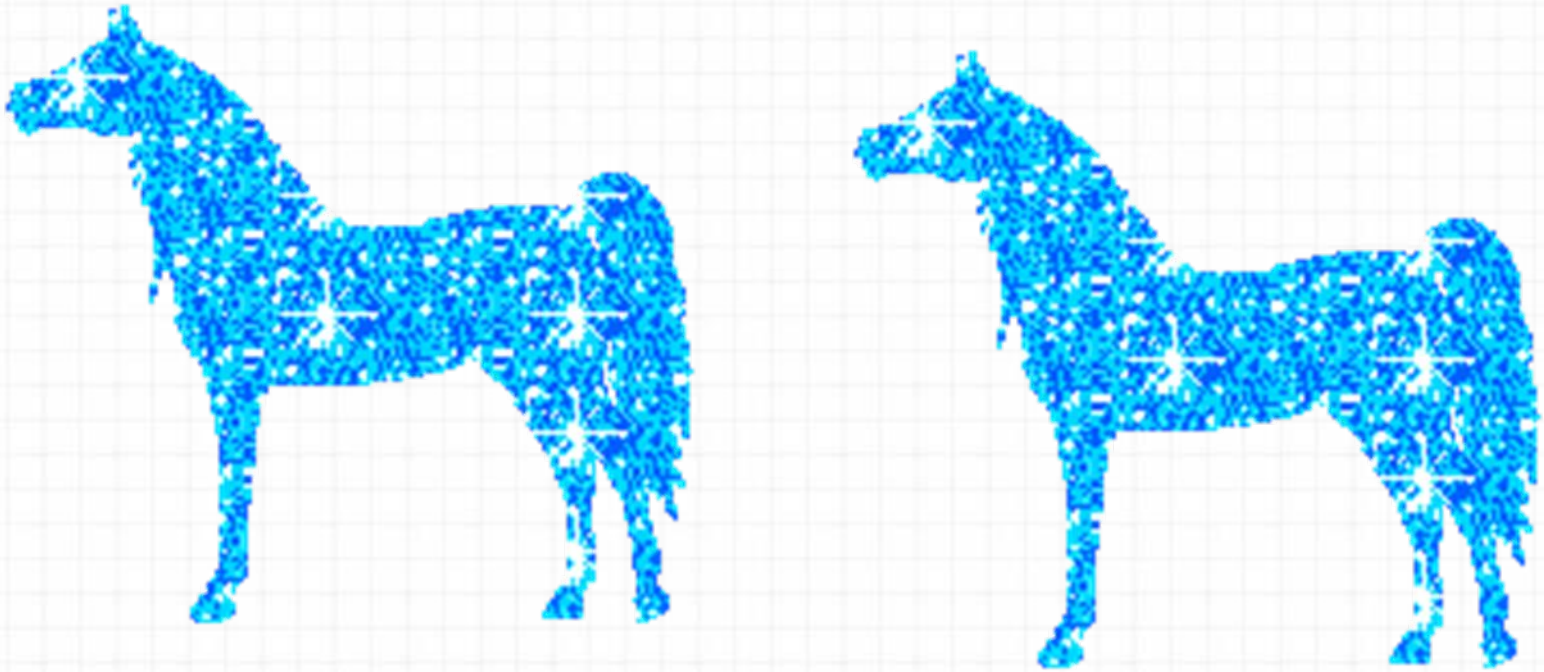

$$2 - 1 = 1$$

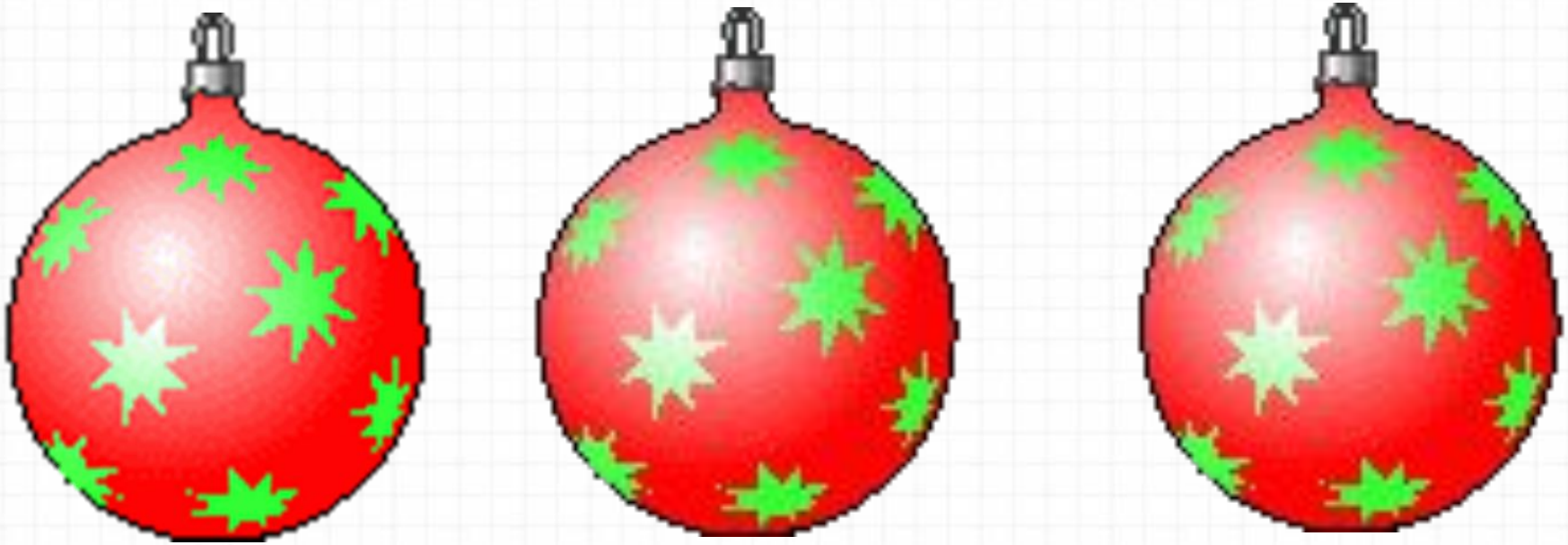

$$3 - 1 = 2$$

Поздравляем!

Вы отлично справились с заданиями!

Всего вам доброго, ребята!

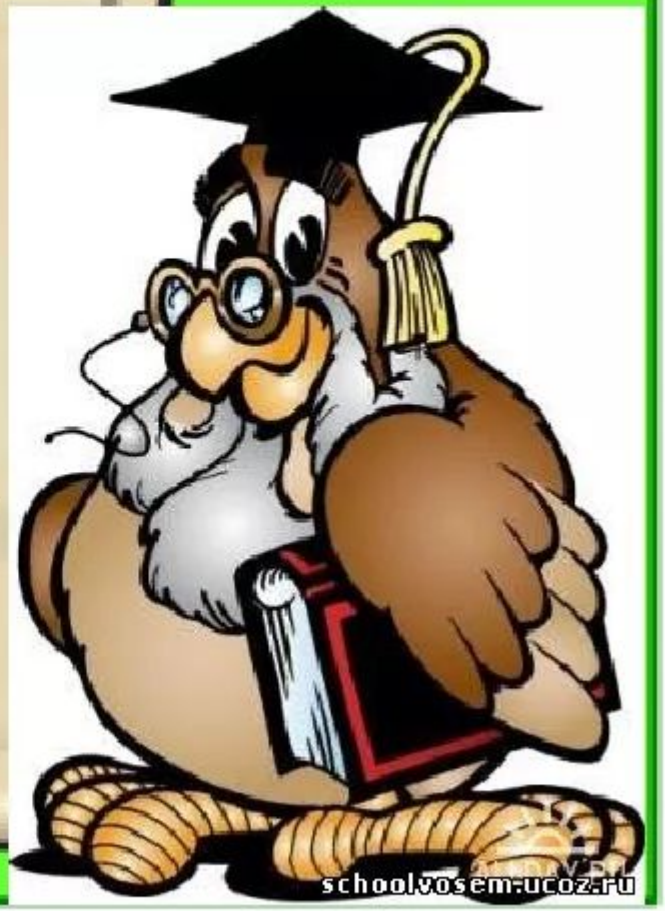