садитесь.
Начинается урок.
Он пойдёт ребятам впрок.
Будем грамотно считать,
На вопросы отвечать.

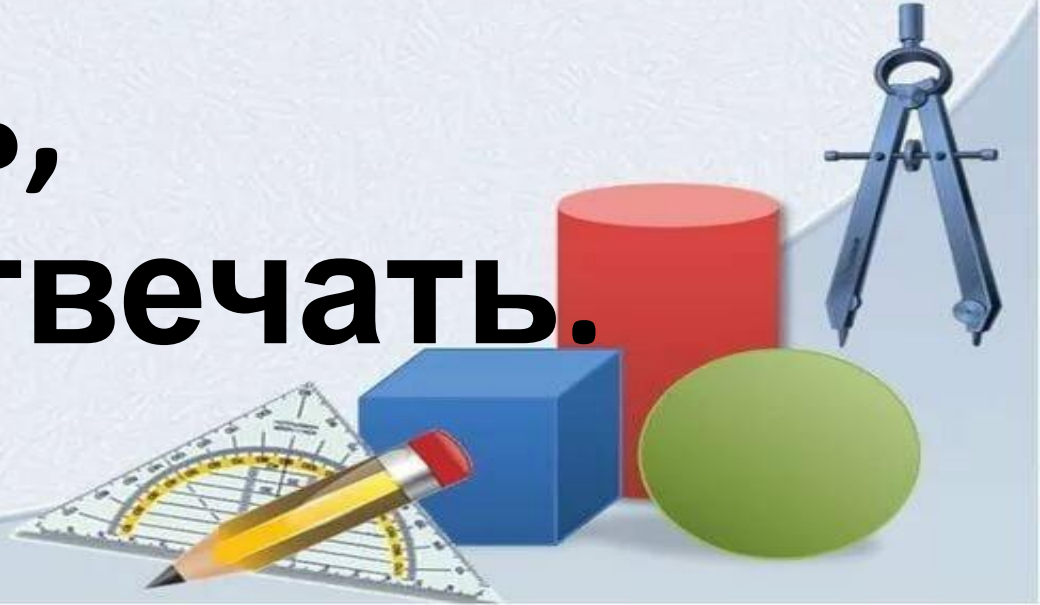

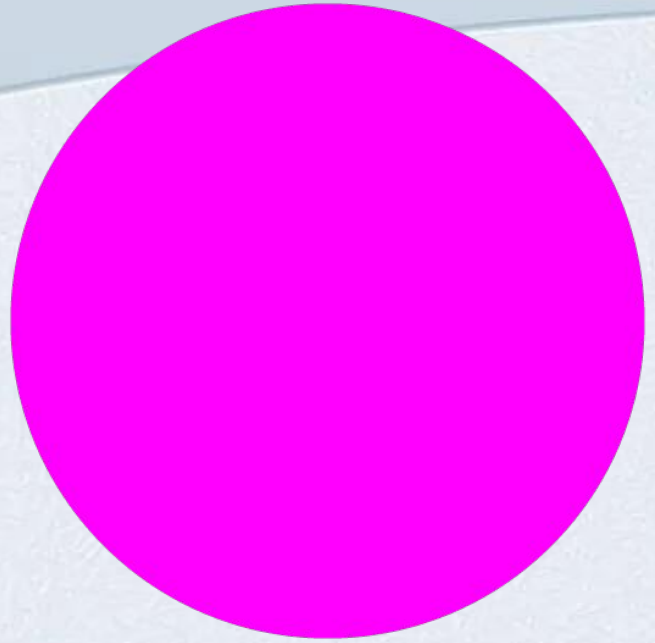

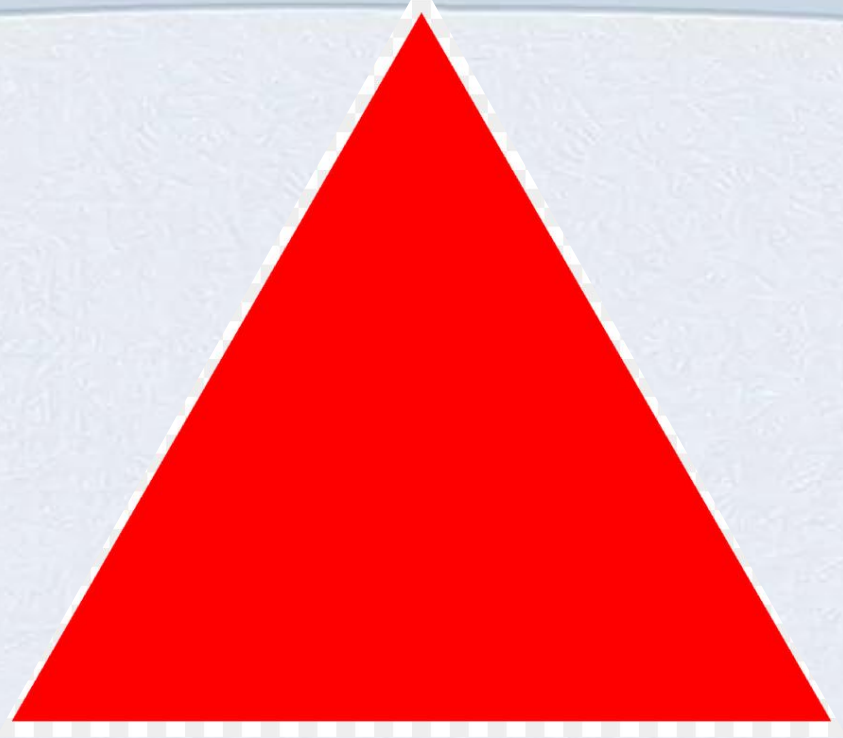

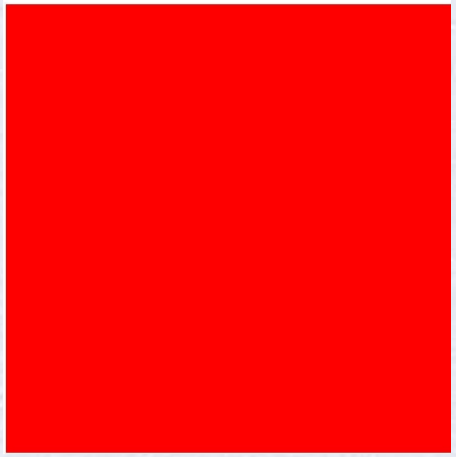

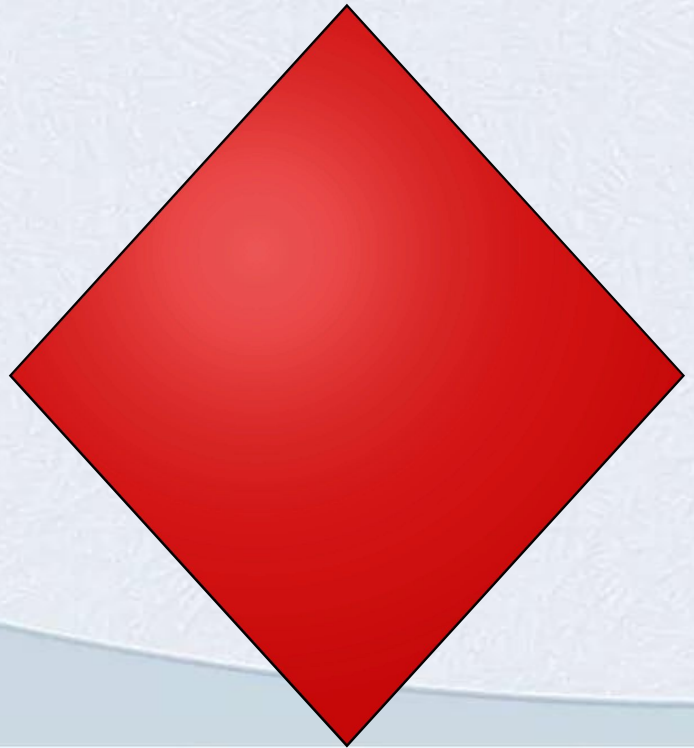

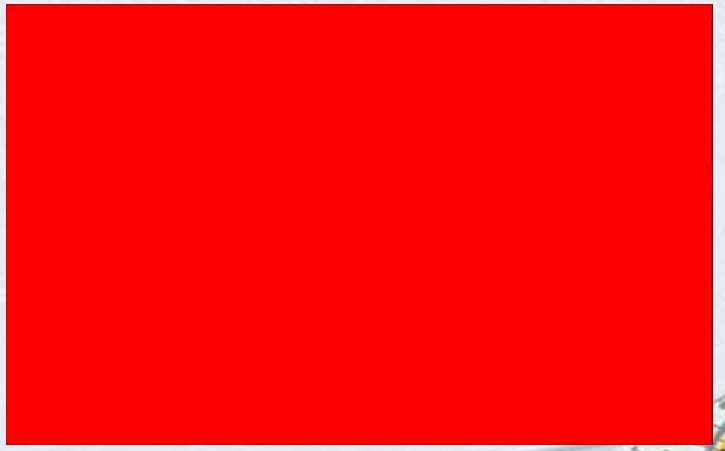

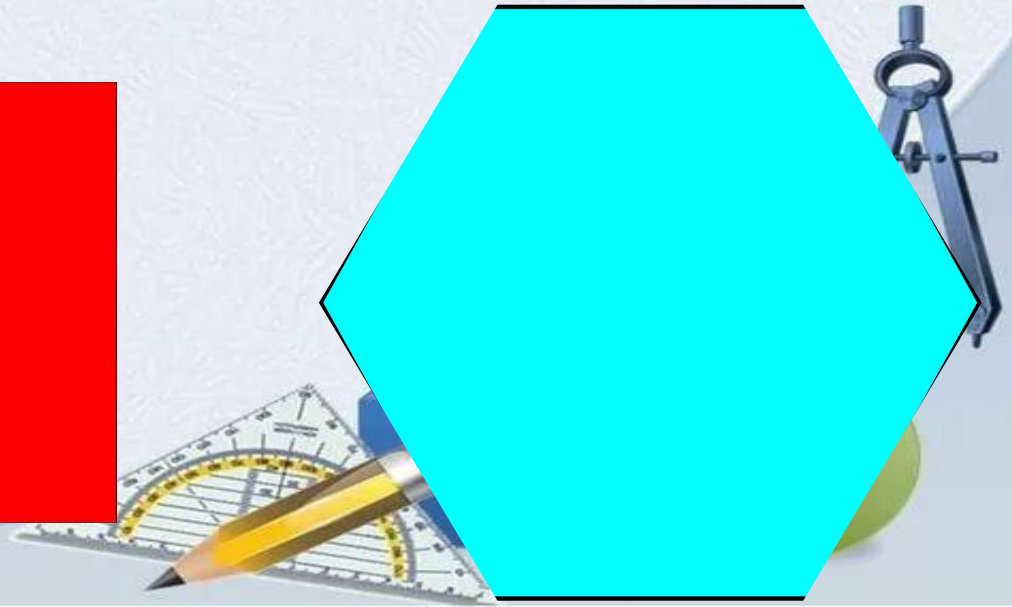

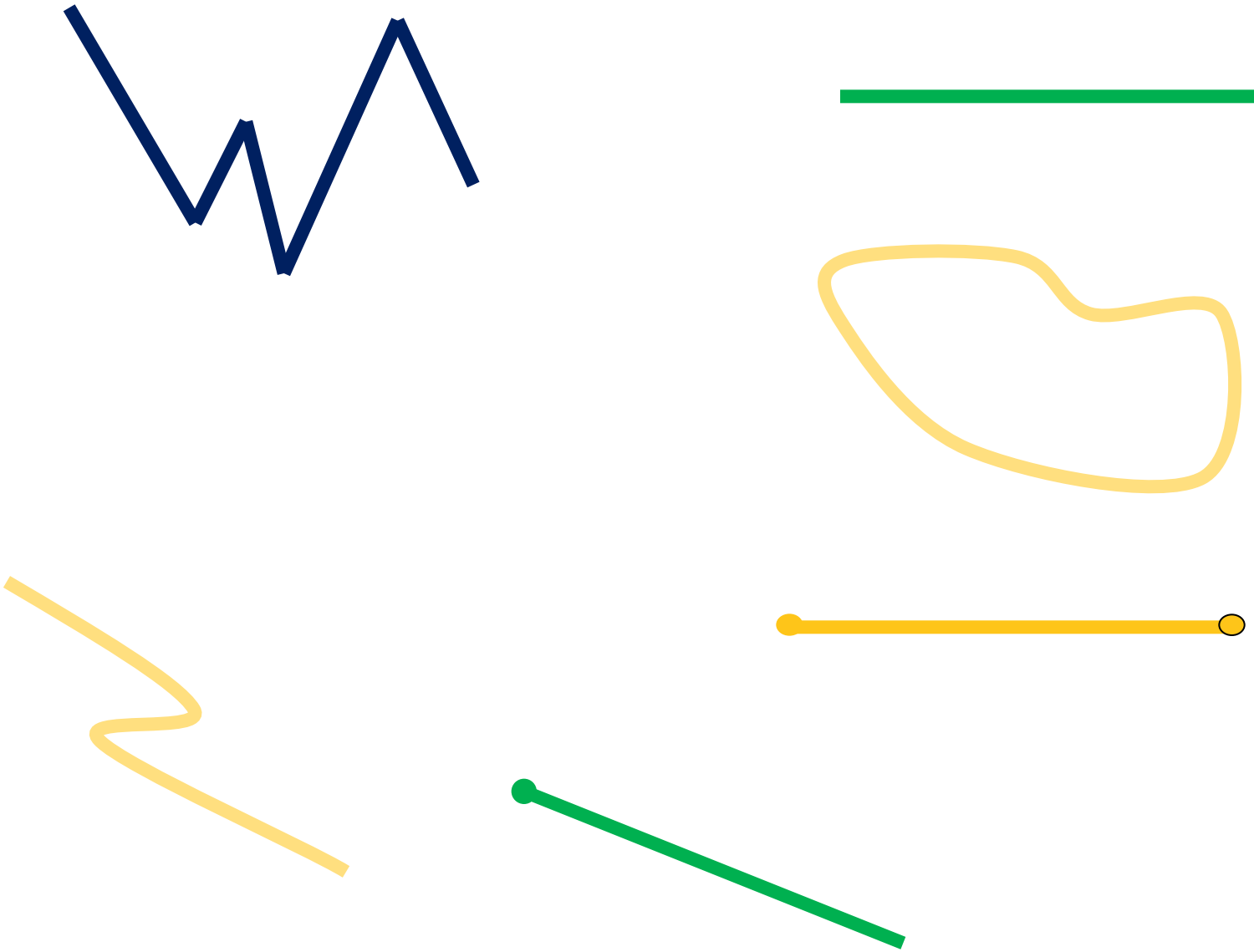

Тема: «Ломанная»

Цель урока: познакомиться с ломаной линией и ее элементами

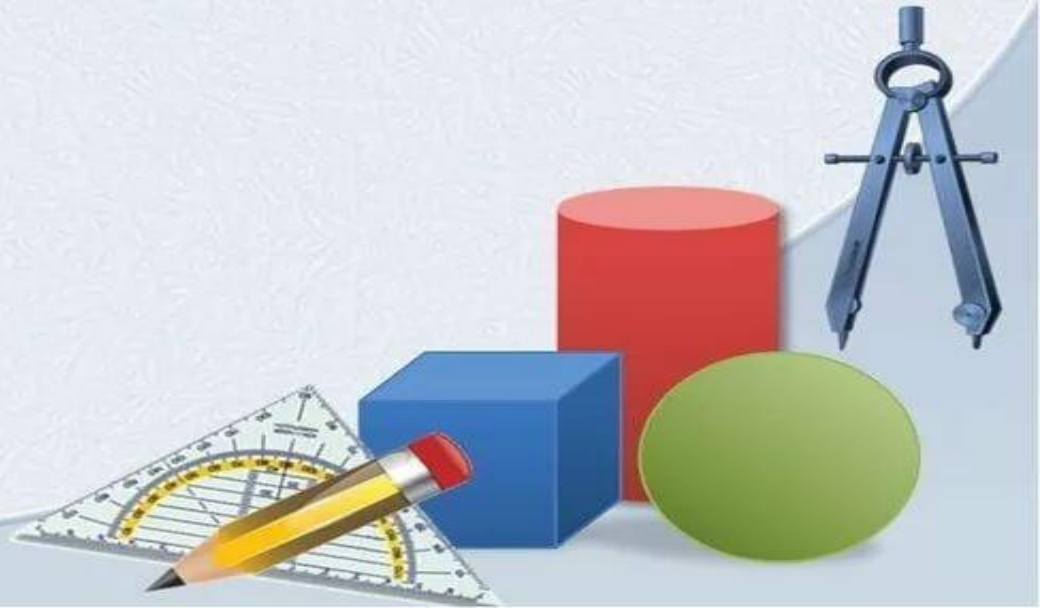

ЛОМАНЫЕ

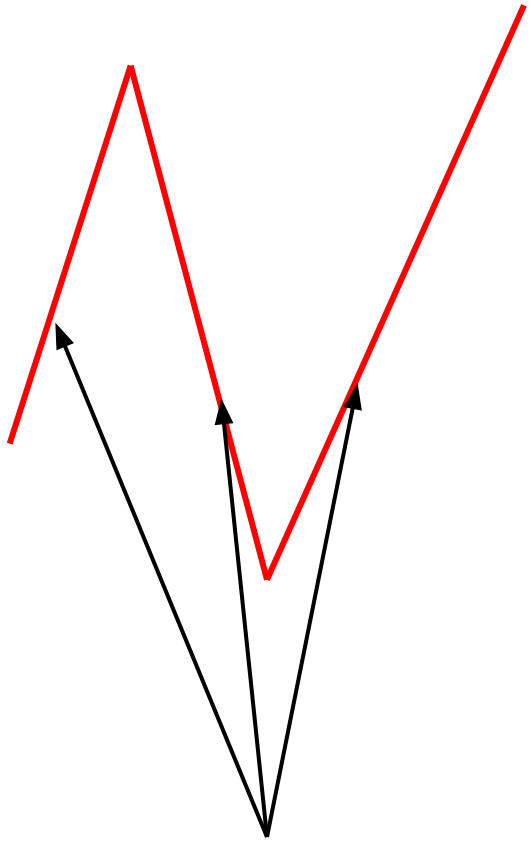

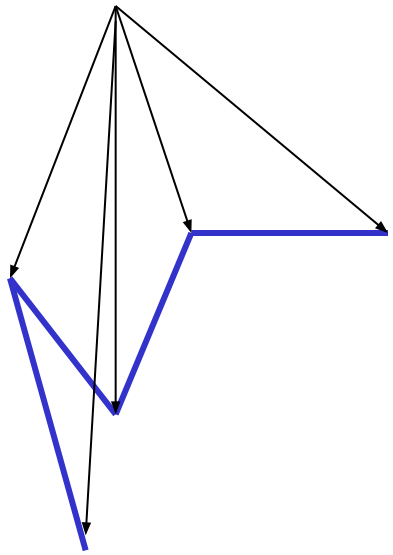

звенья

вершины

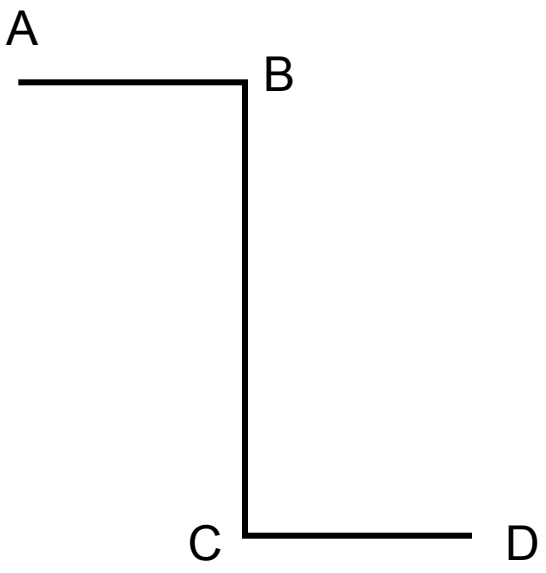

AB=2см

BC=4см

CD=2см

ЧТОБЫ НАЙТИ ДЛИНУ ЛОМАНОЙ, НАДО СЛОЖИТЬ ДЛИНЫ ВСЕХ ЕЕ ЗВЕНЬЕВ

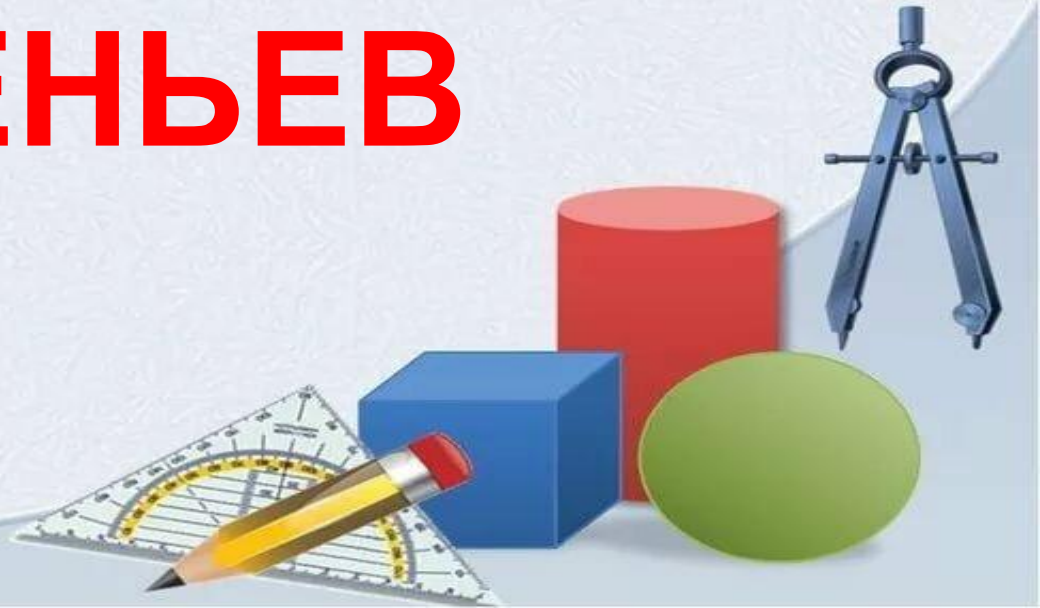

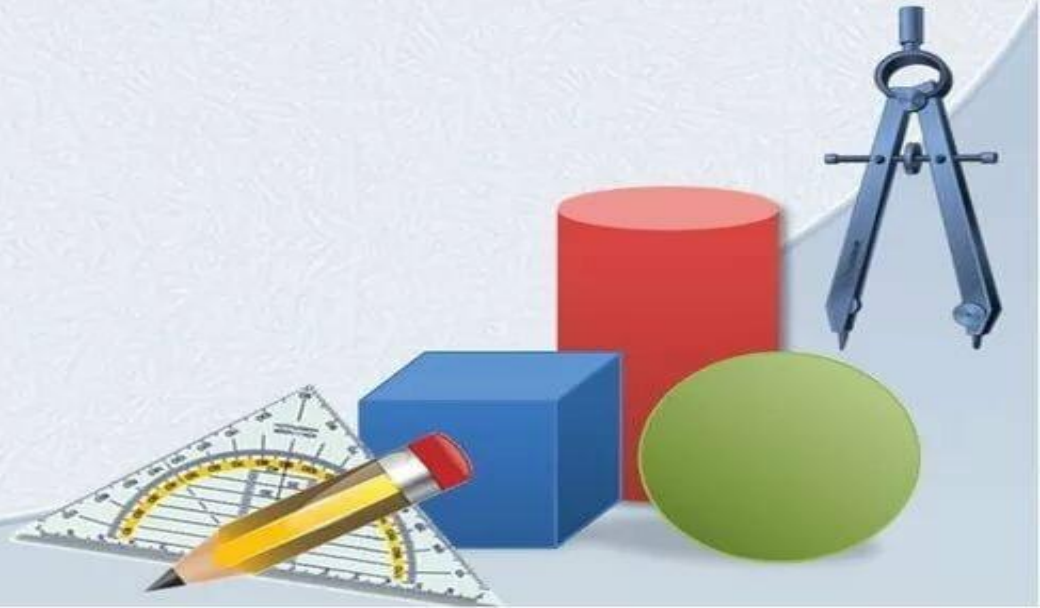

1СМ = ? мм

1ДМ = ? см

1 ДМ = ? мм

ЕДИНИЦЫ ИЗМЕРЕНИЯ ДЛИНЫ

1СМ = 10 ММ

1ДМ = 10 СМ

1 ДМ = 100ММ

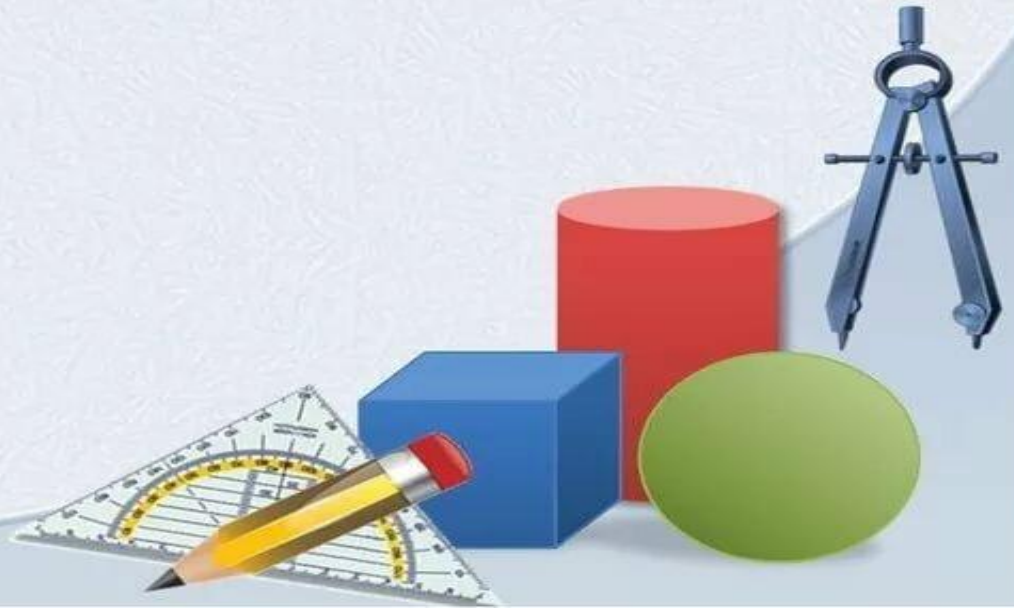

Самостоятельная работа.

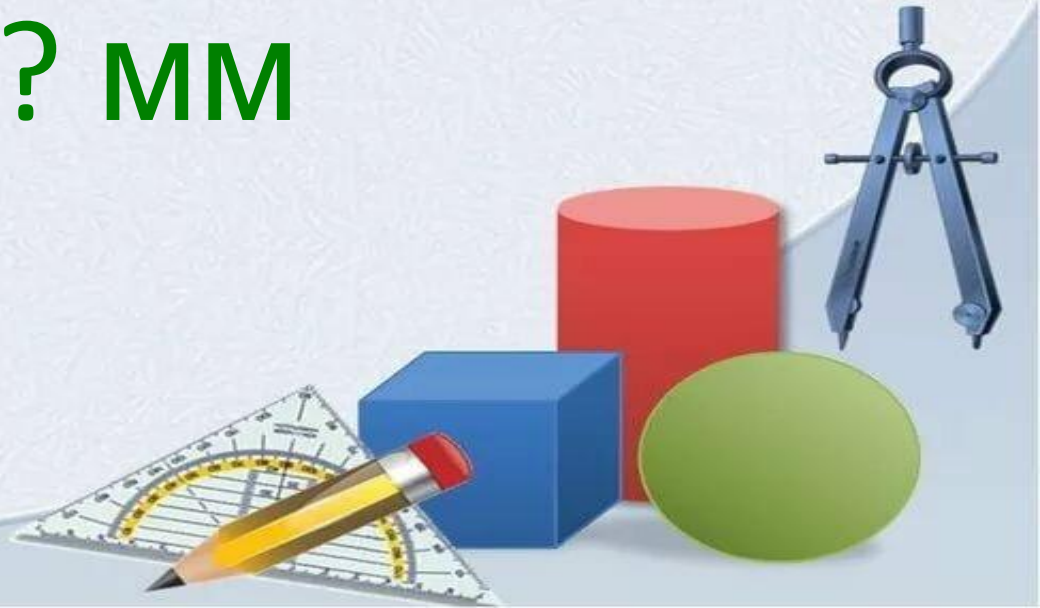

AB=42 мм
BC=38 мм
CD=19 мм
Длина ABCD-? мм

ABCD= 42 +38 +19 = 99 мм

Итоги урока:

-Над какой темой мы сегодня работали?

- Из чего состоит ломанная?

- Можно ли считать отрезок ломанной?

- В чем измеряется длина?

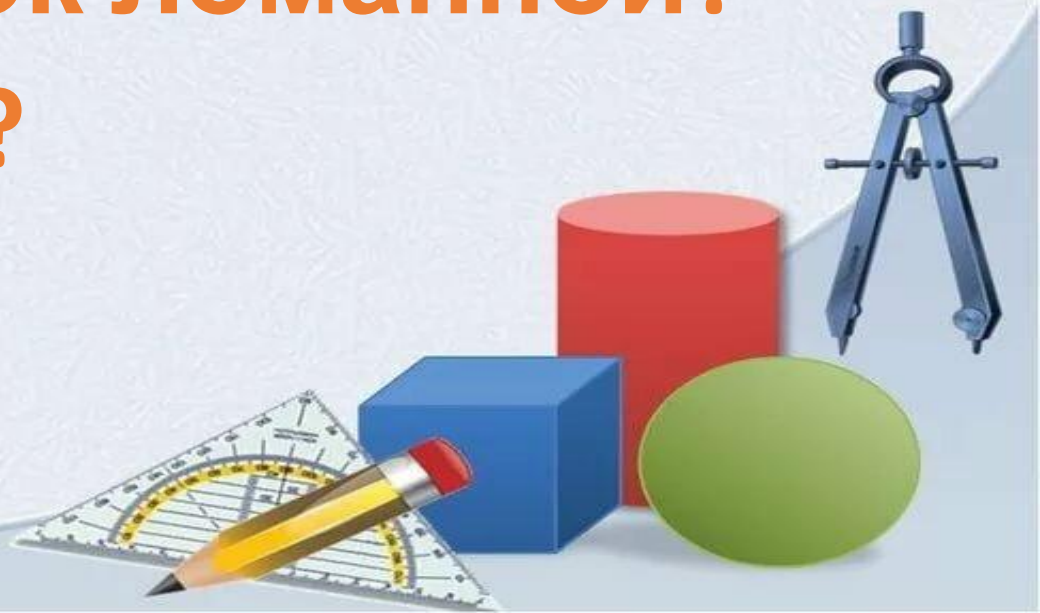

Домашнее задание

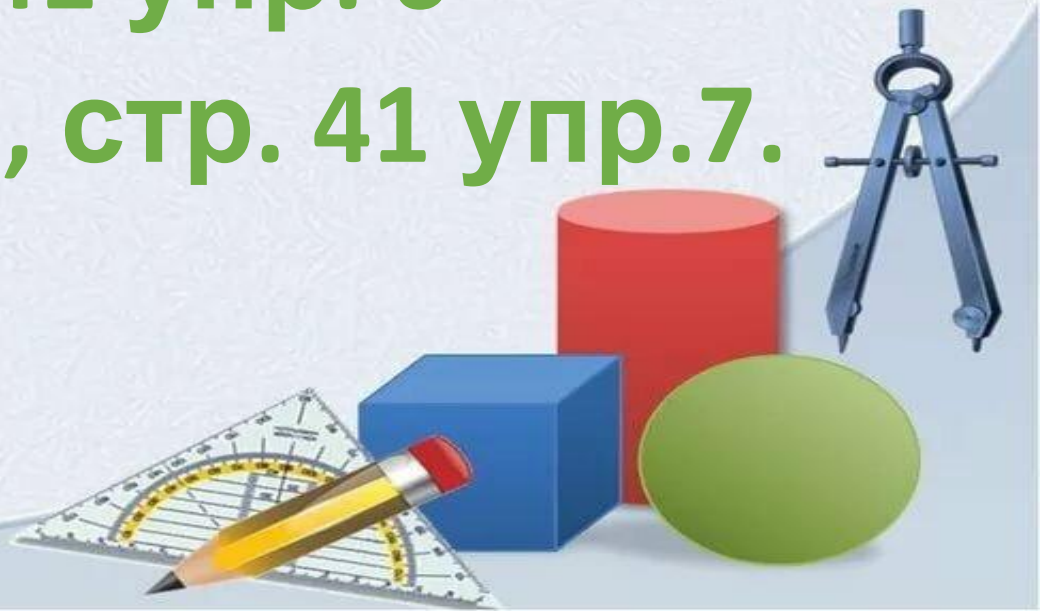

Задание по вариантам:

1 вариант:

стр. 34 упр.7, стр.41 упр. 6

2 вариант: стр. 34 упр. 9, стр. 41 упр.7.