Итоговый урок
по курсу
«Природоведение»

Цель

Закрепить, повторить и расширить знания и умения, полученные при изучении животного и растительного мира, охраны природы, экологии.

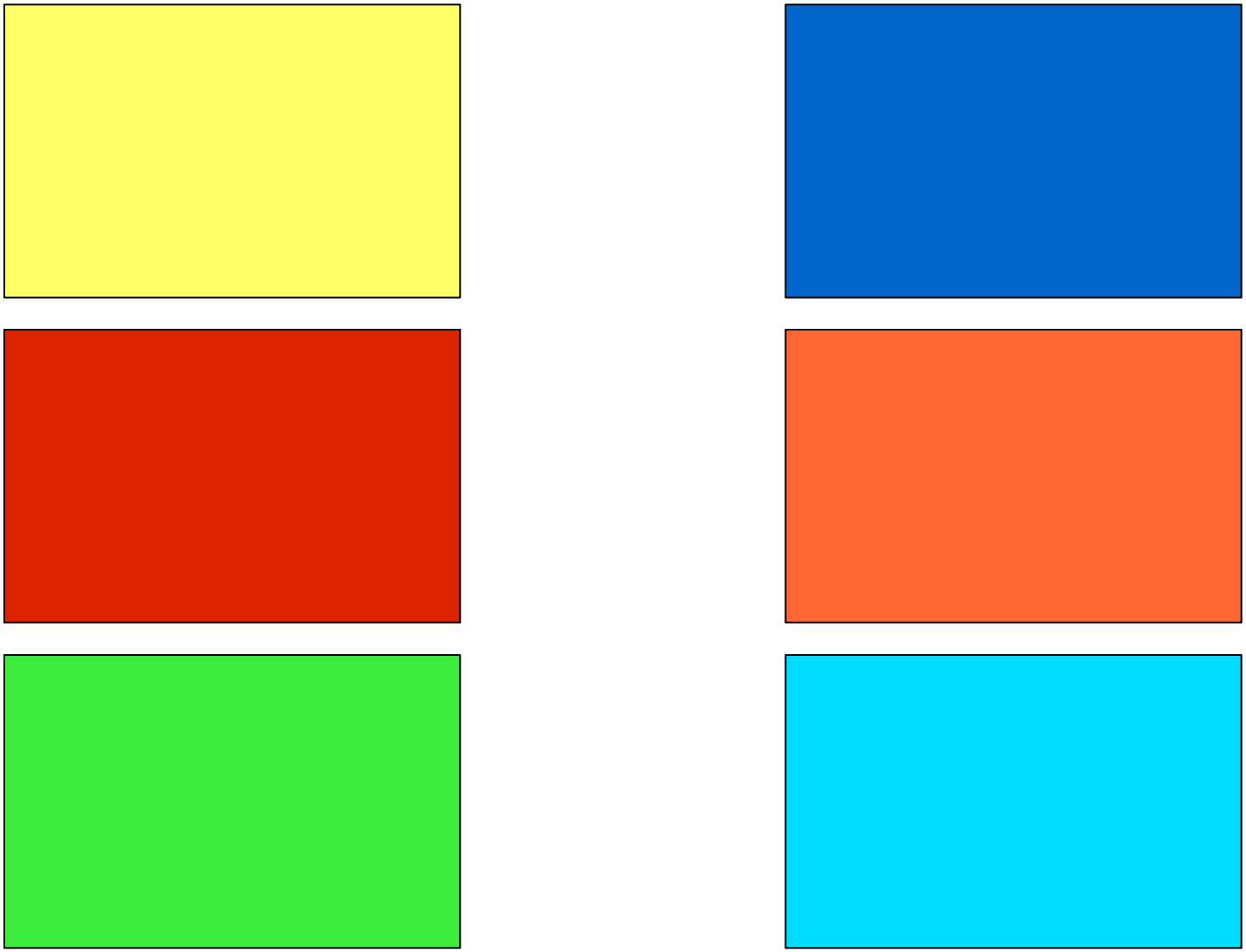

Игра «Конкурс знатоков»

1 команда **«Пегас»**

2 команда **«Котопёс»**

3 команда **«Гепард»**

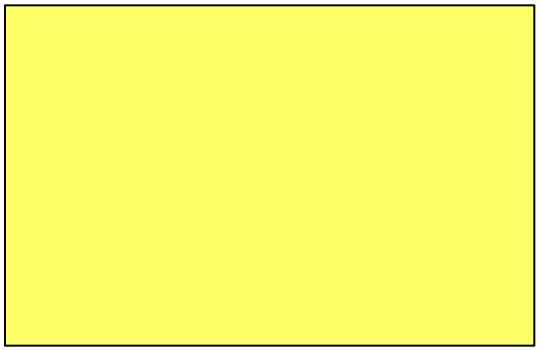
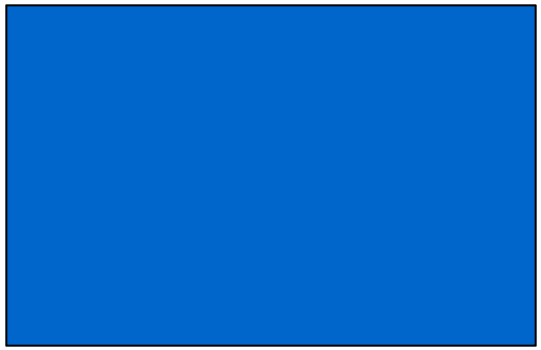
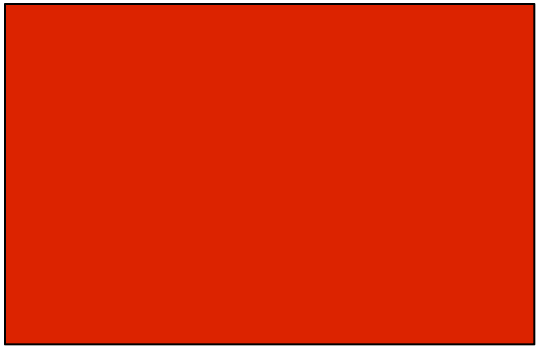
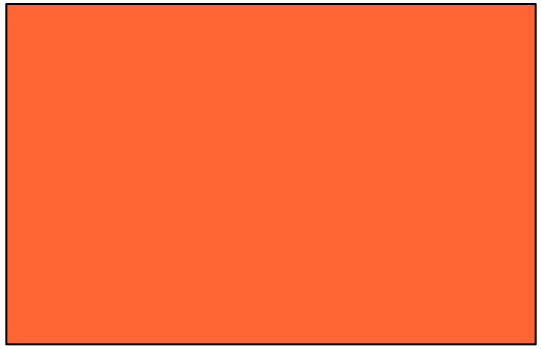
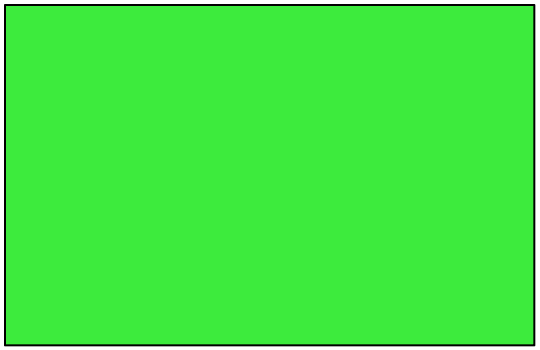
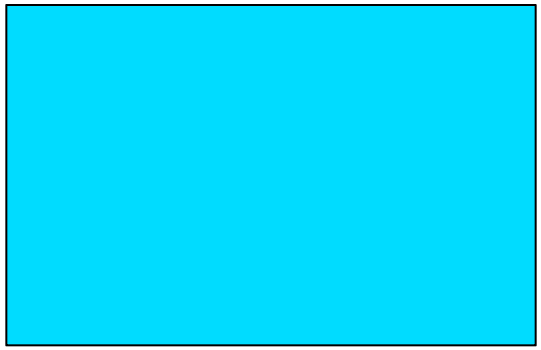

Экология

Задание

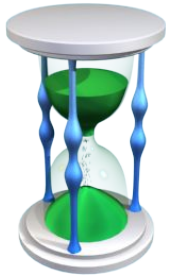

Построить цепь питания из как можно большего числа компонентов.

Лес

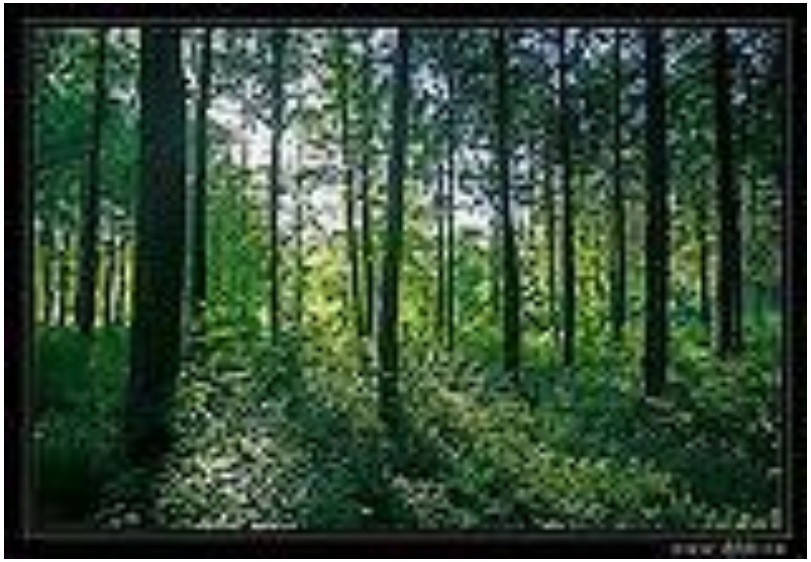

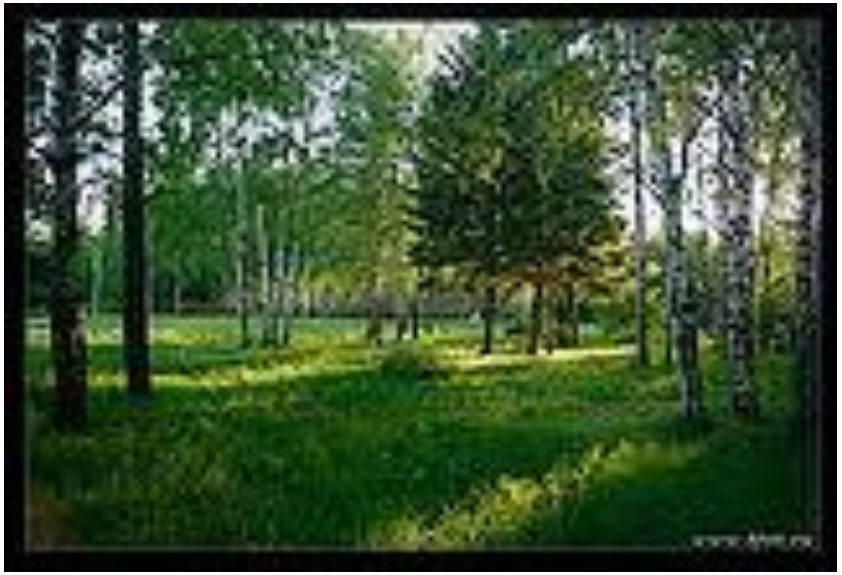

Что растёт в лесу?

Задание «Угадай по описанию»

Сыроежки

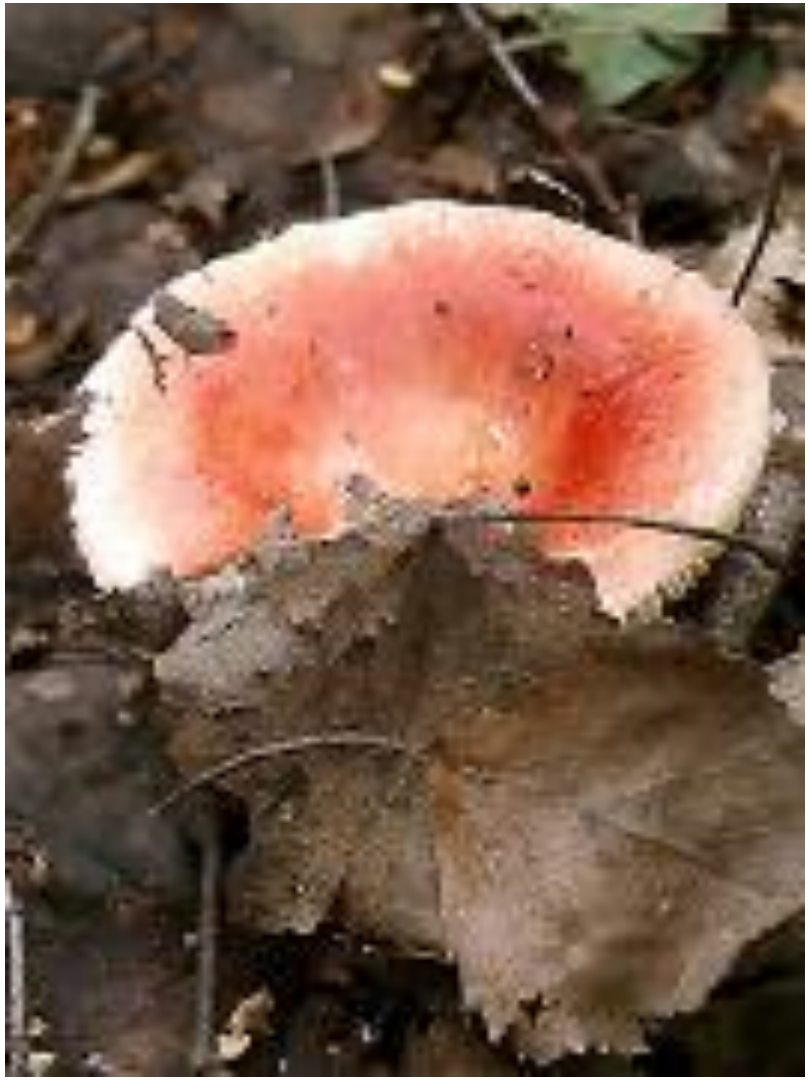

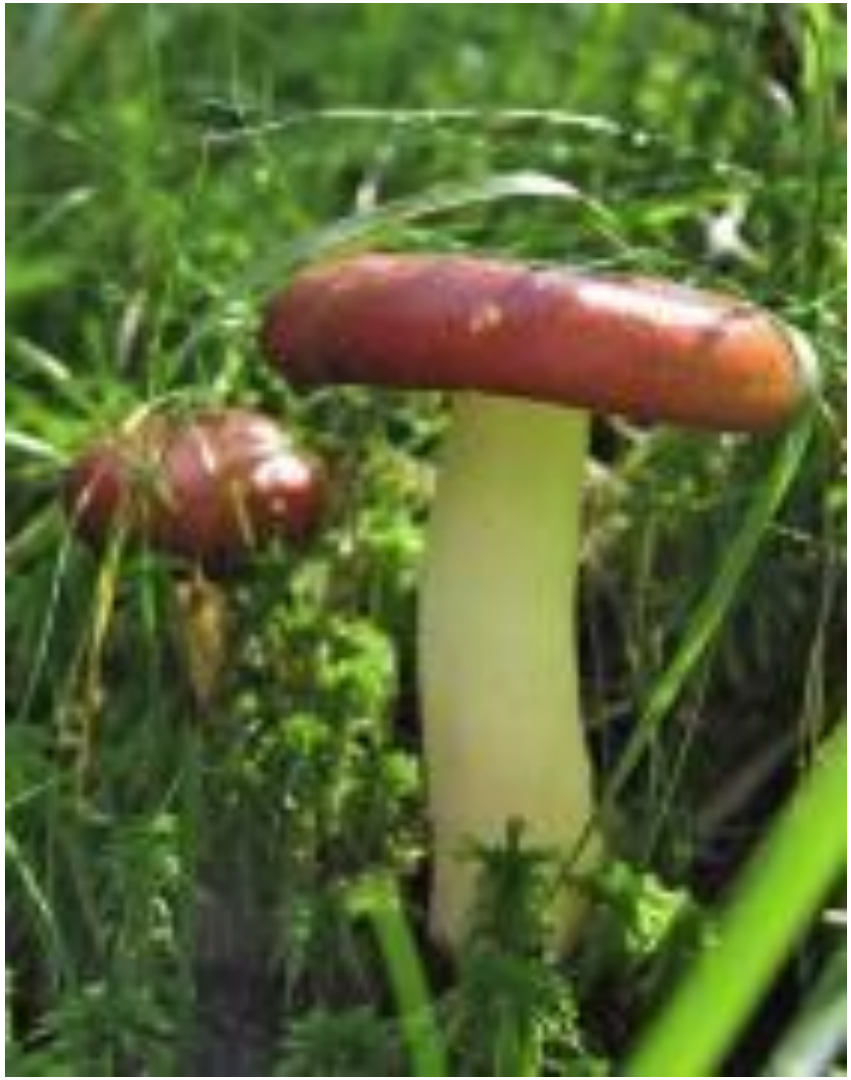

Опята

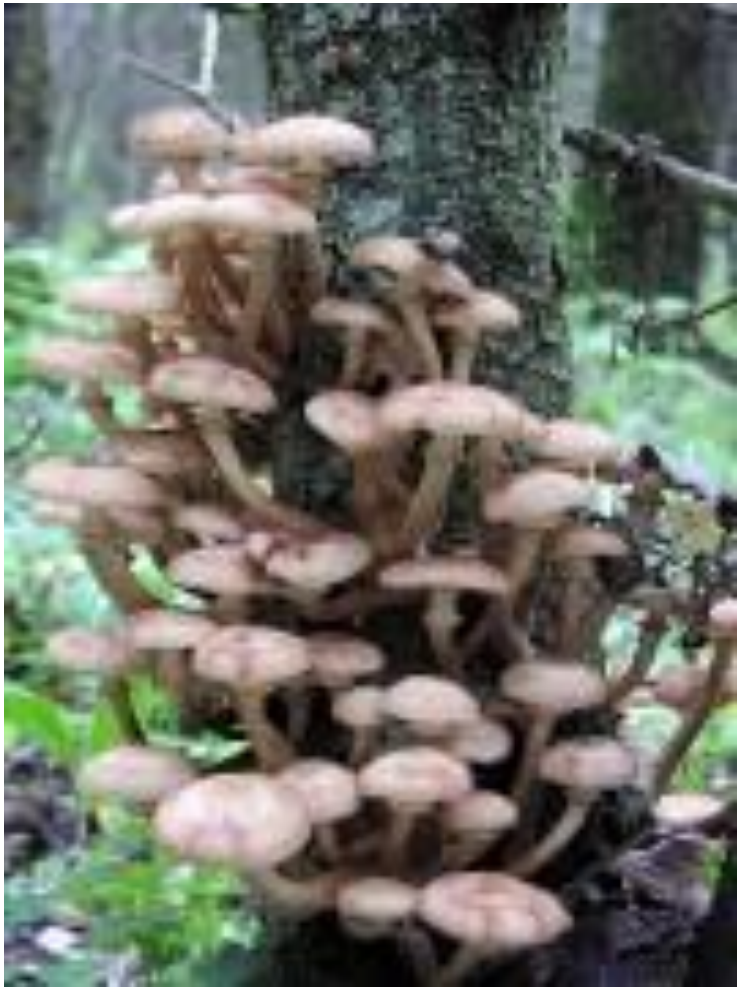

Маслята

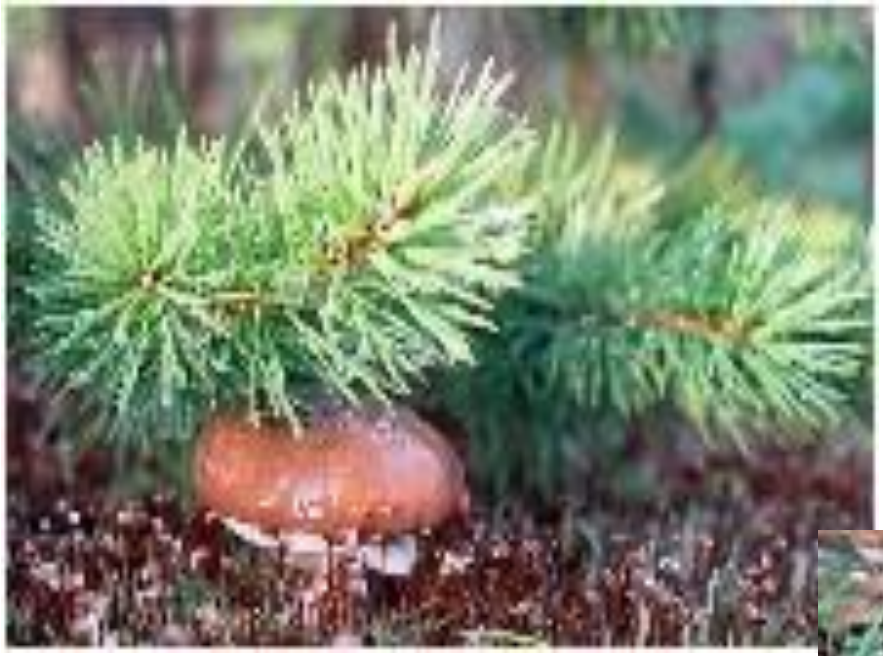

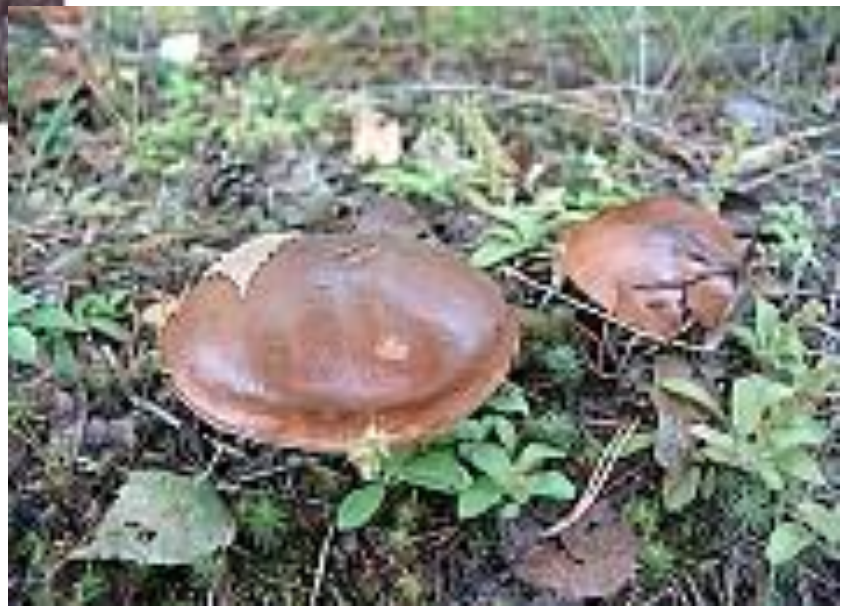

Верба

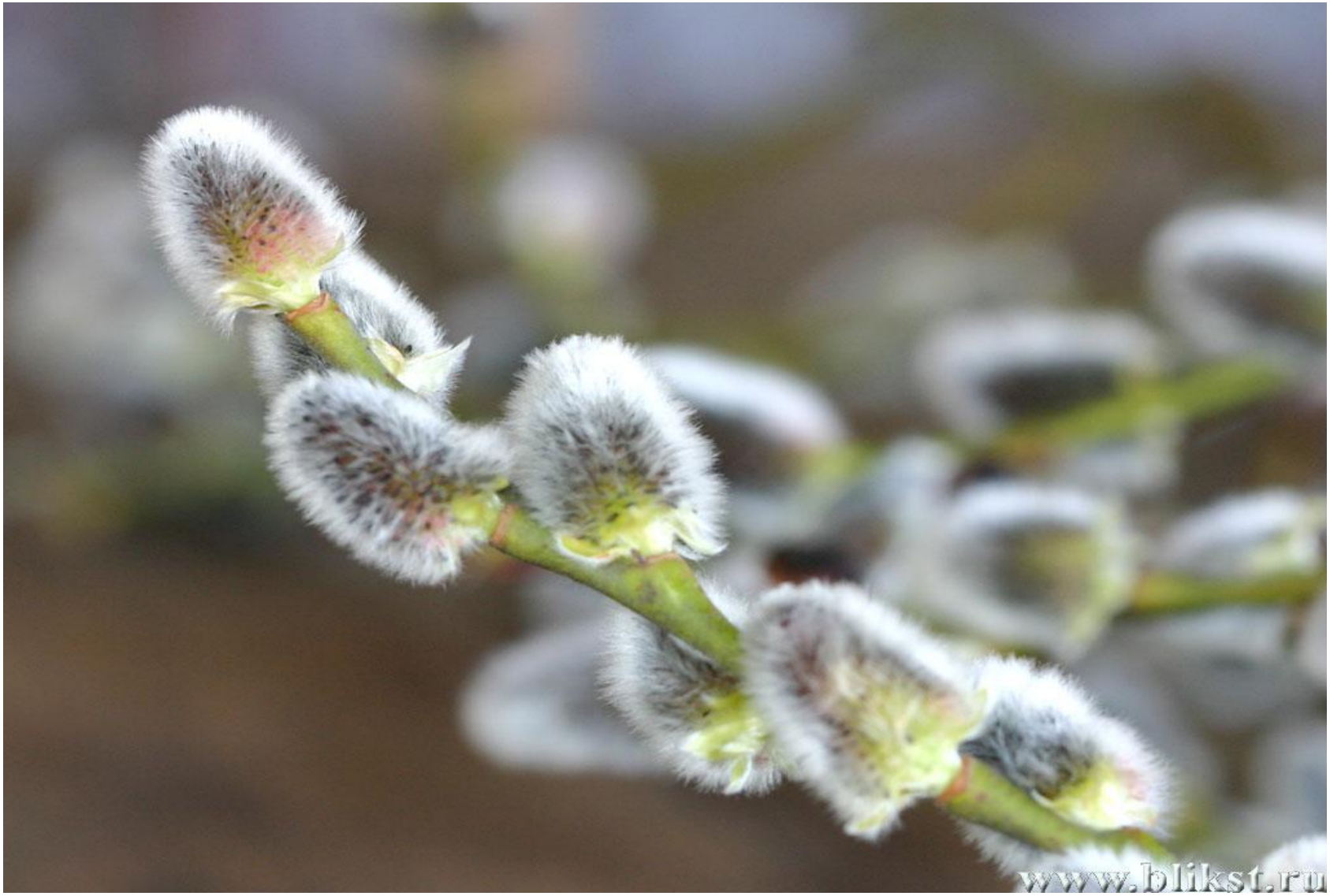

Берёза

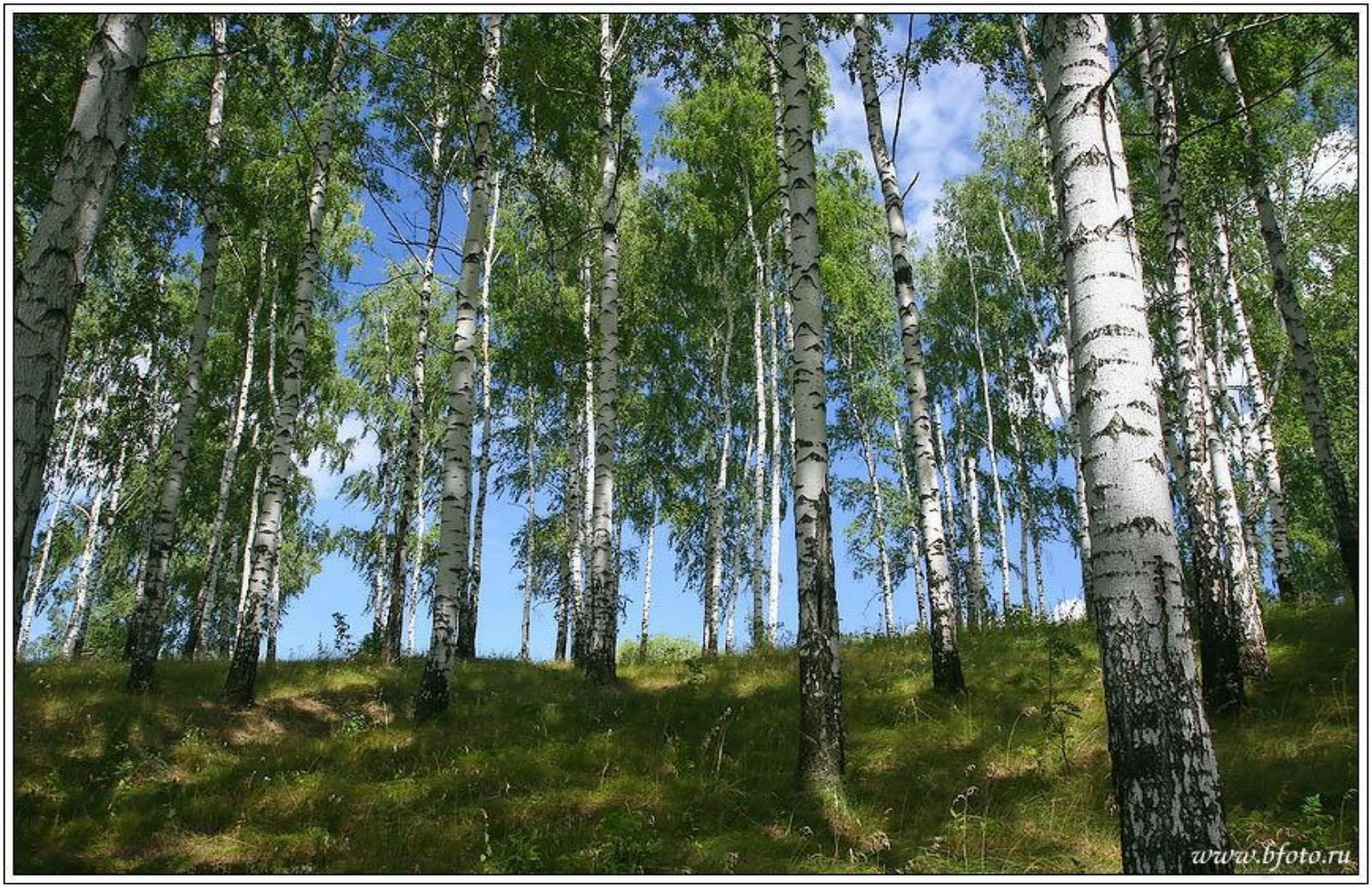

Дуб

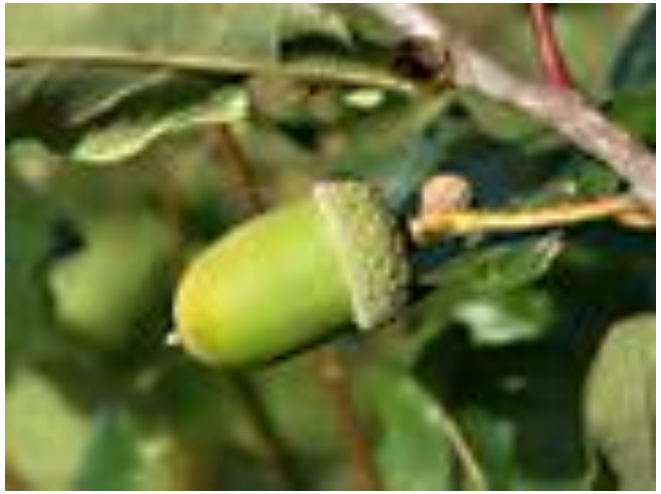

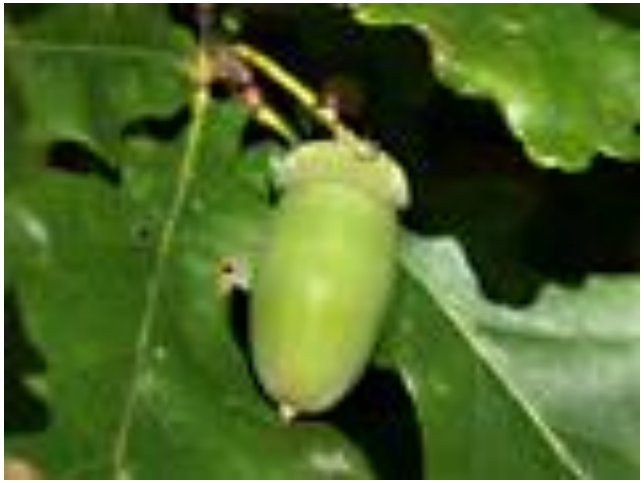

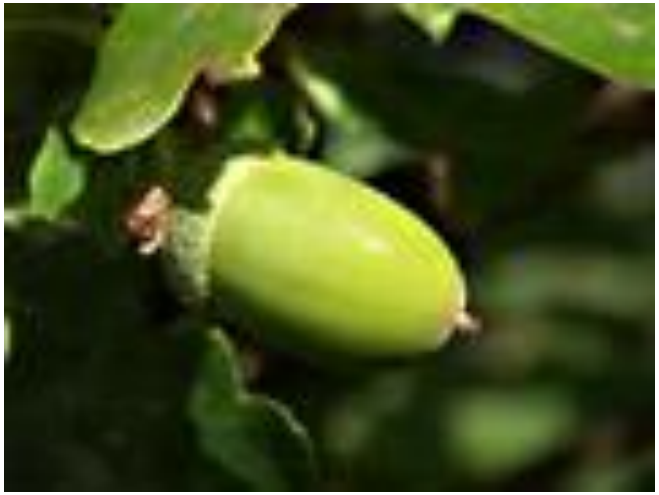

Царства

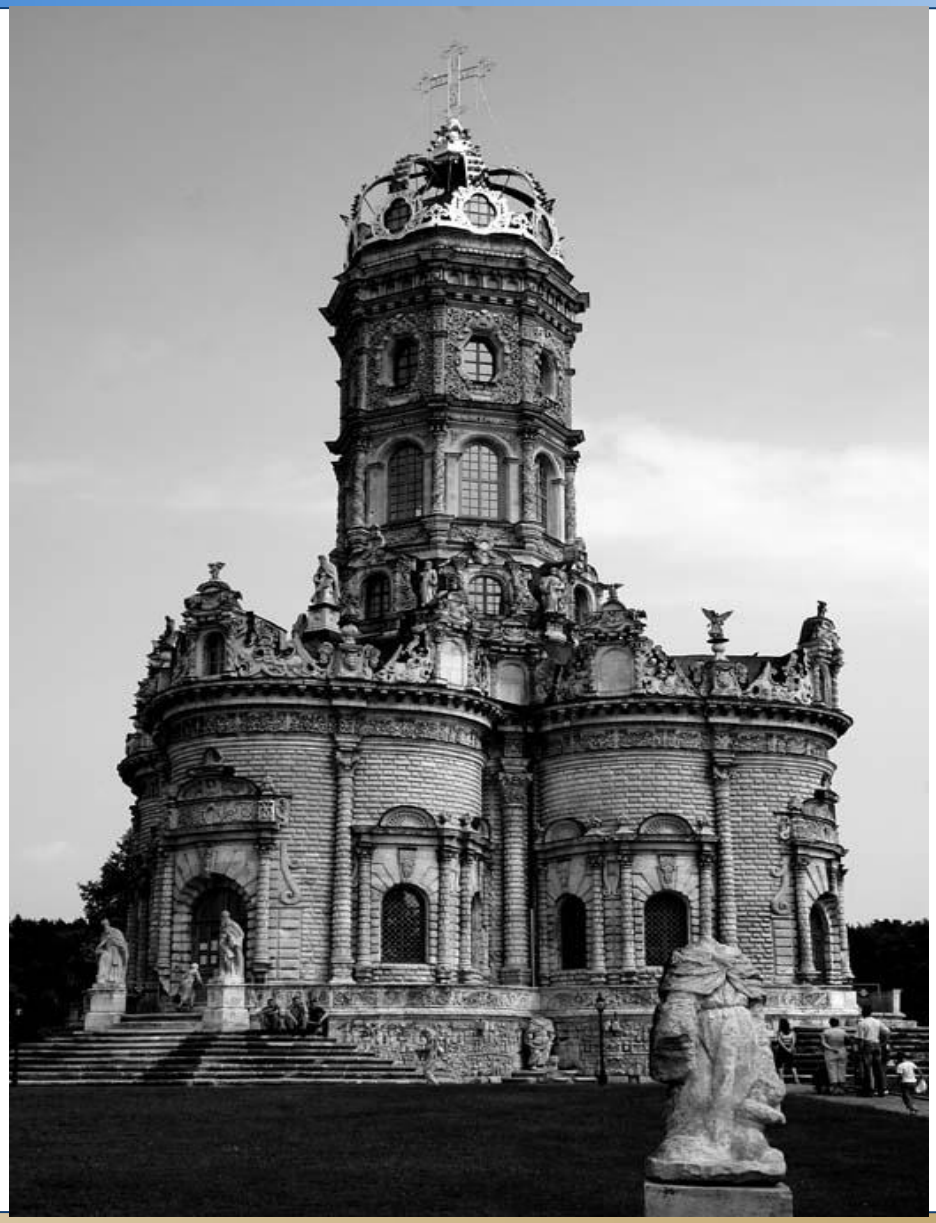

Царства

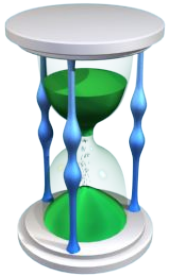

Задание

Определить царства и относящиеся к ним организмы из предложенных рисунков на доске

Аквариум

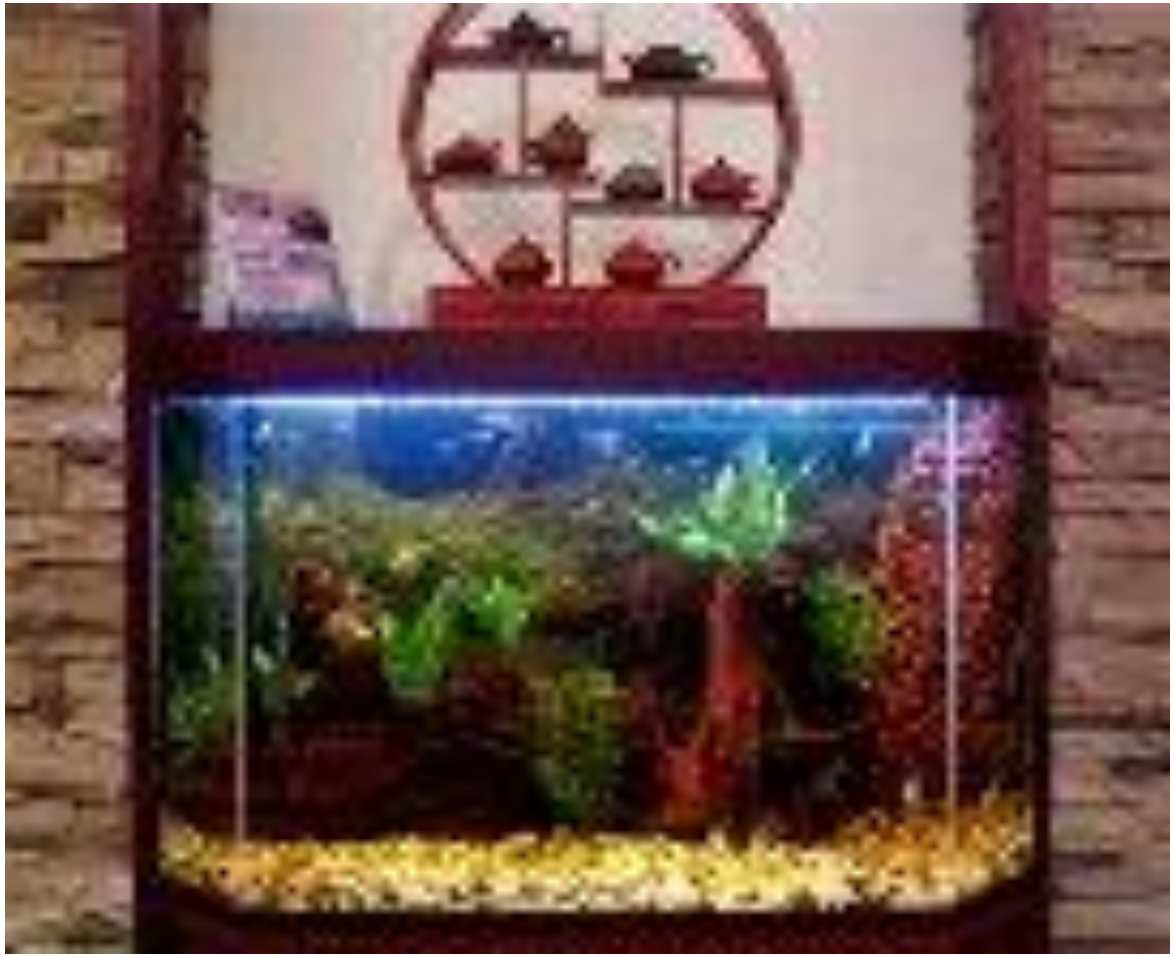

Среда и место обитания

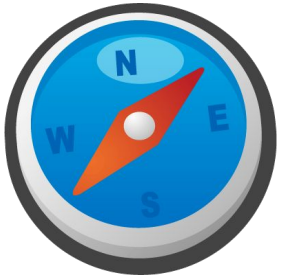

Задание

Изобразить пантомимой животное на предложенной карточке, а команды должны угадать его и назвать среду и мето обитания.

Охрана природы

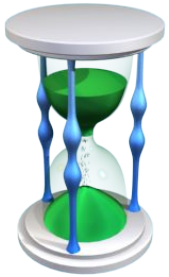

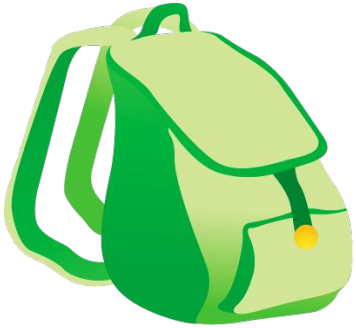

Правила поведения в лесу

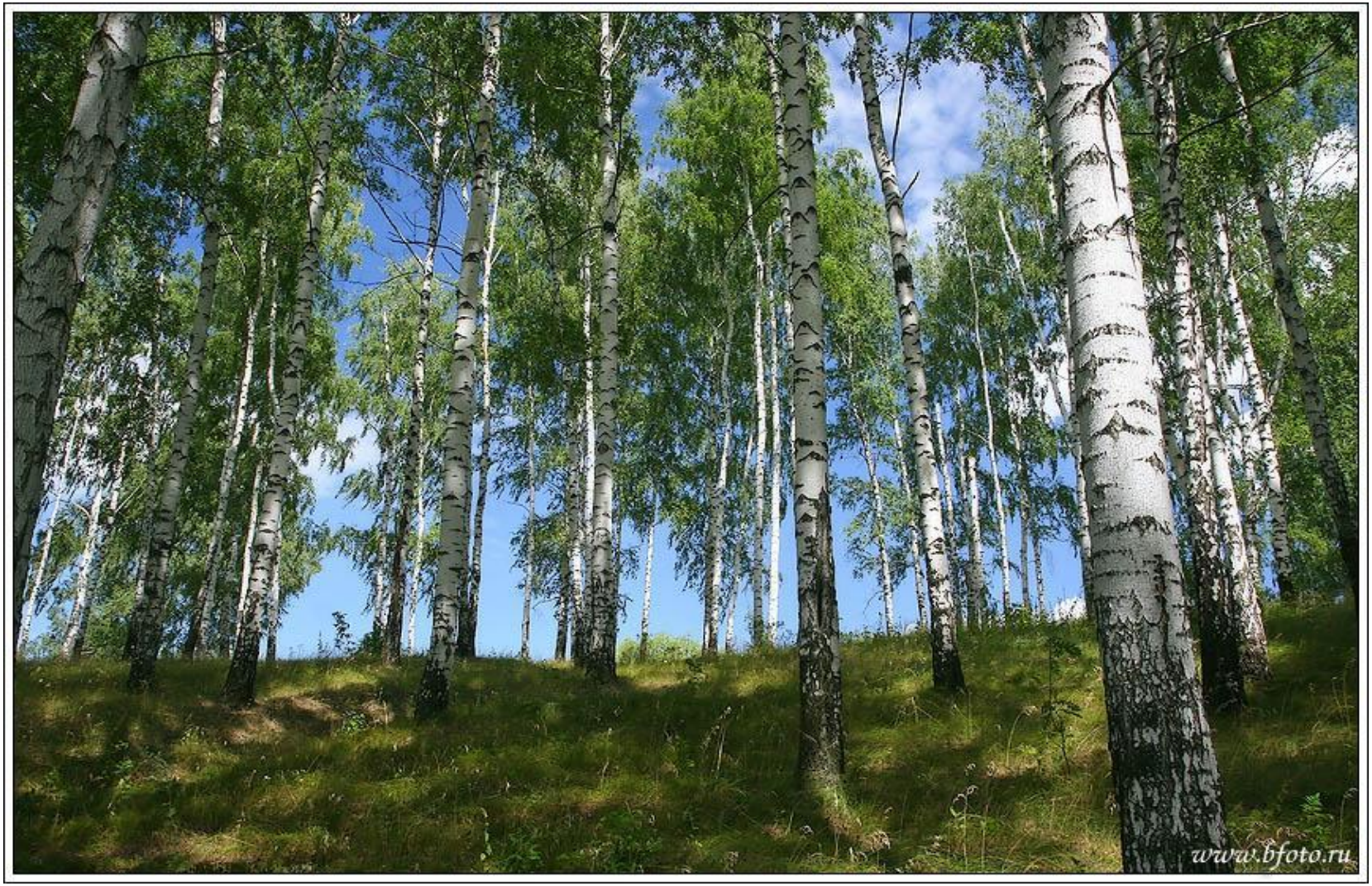

Правила разведения костра

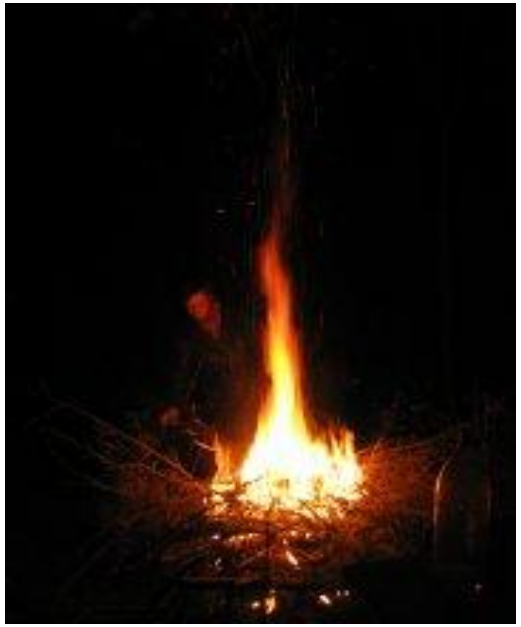

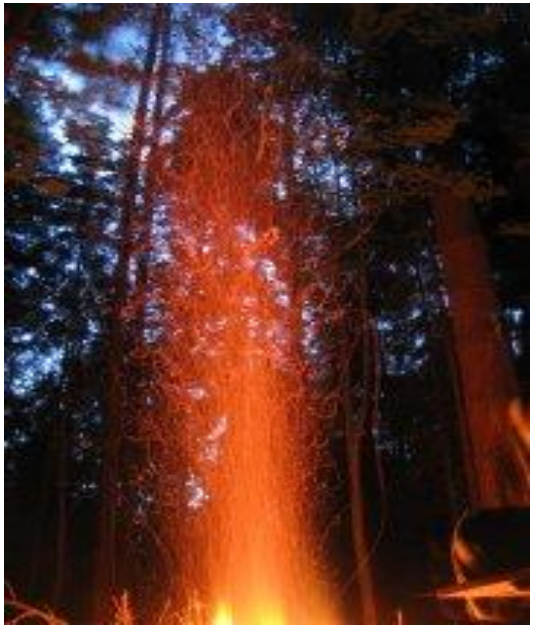

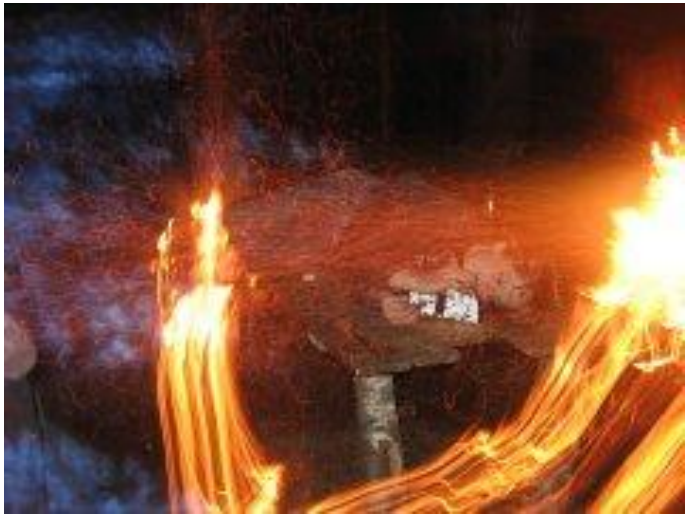

Правила утилизации мусора в походе

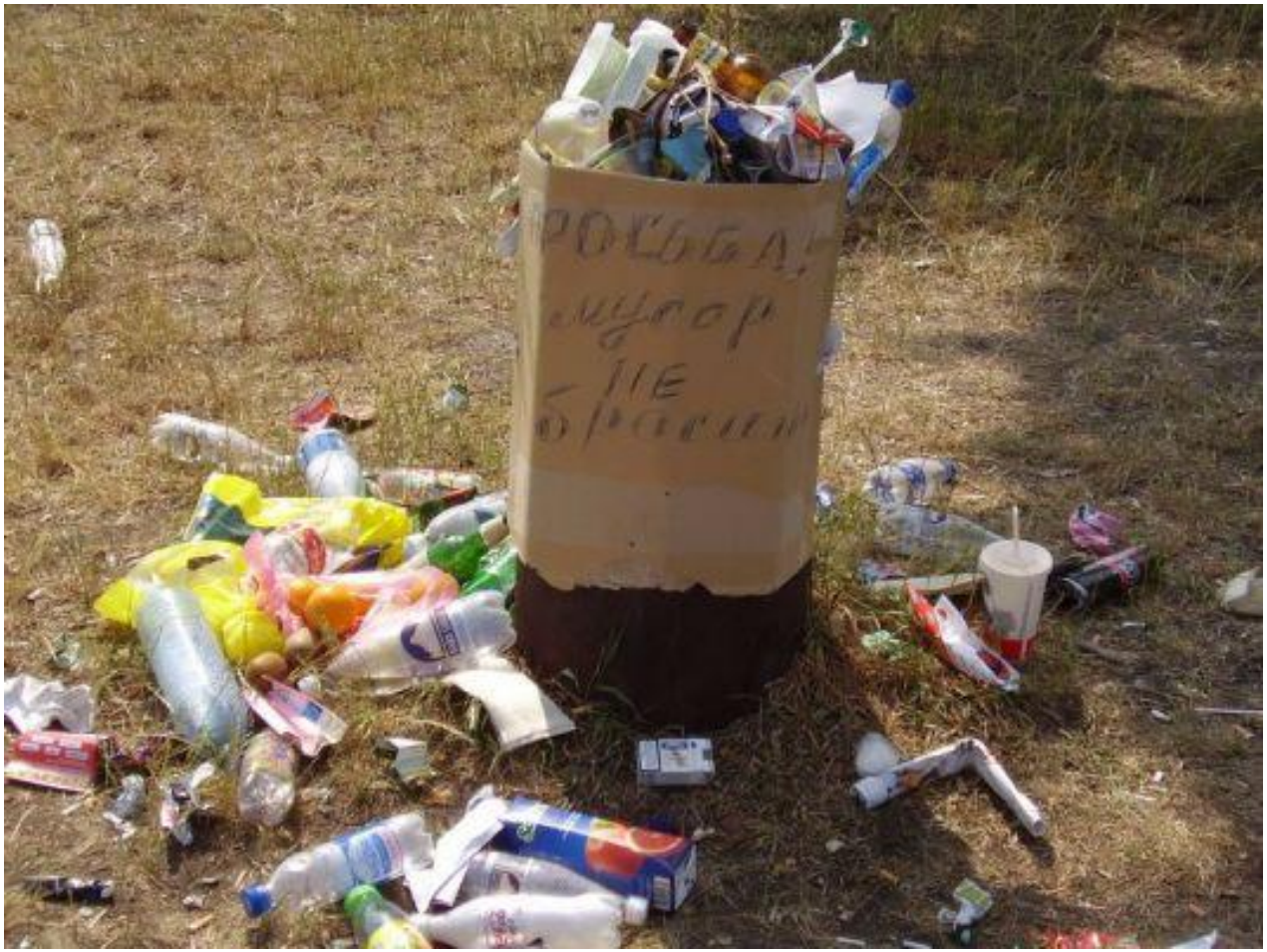

Карта

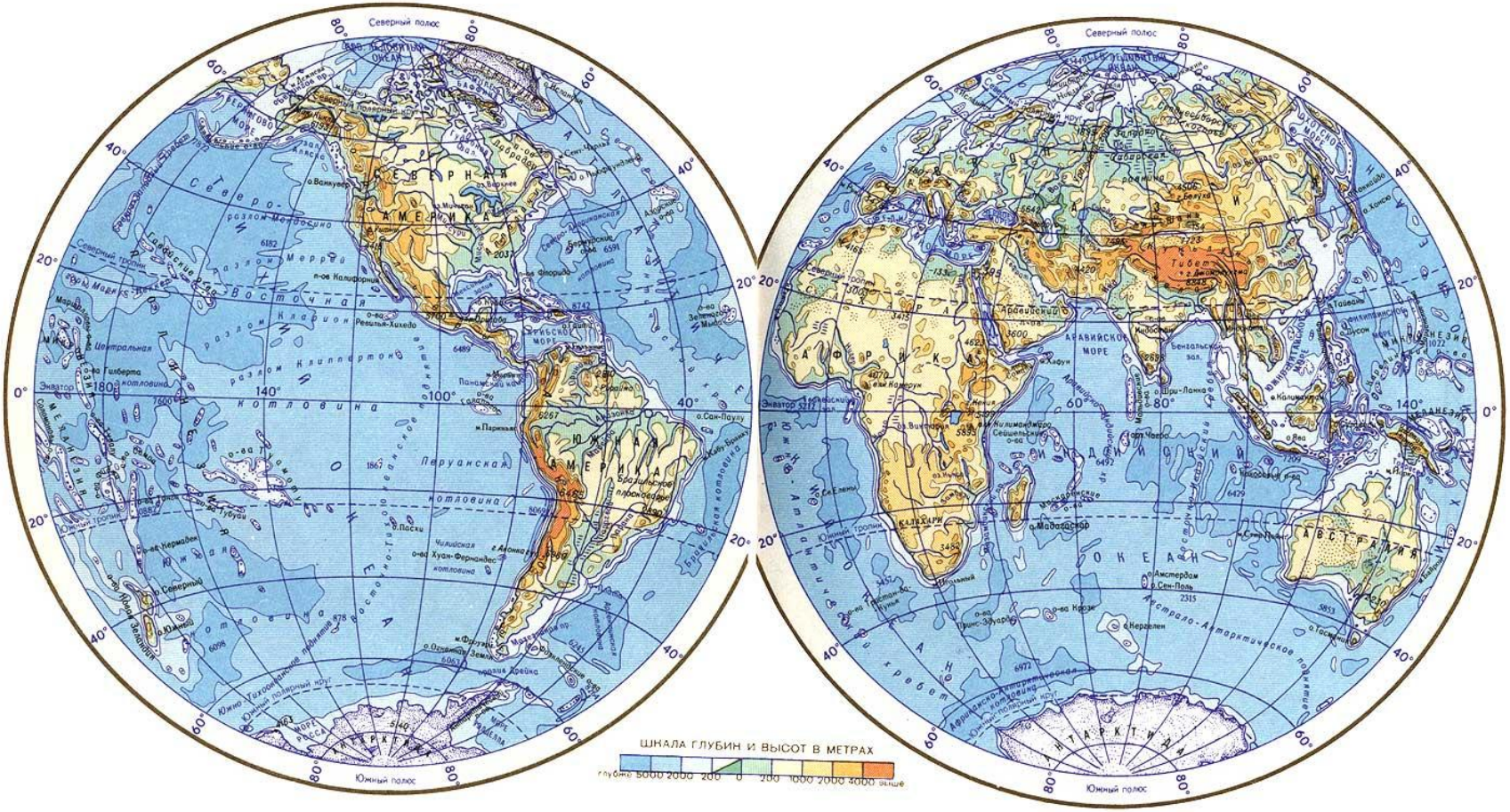
Северный полюс
Южный полюс
Экватор
Северный тропик
Южный тропик
Перуанская котловина
Чилийская котловина
Бразильская котловина
Аравийское море
Бенгальский зал.
Индийский океан
Австрало-Антарктическое поднятие
Тасмания
Шри-Ланка
Мадагаскар
Тайвань
Тибет
Калимантан
Сан-Паулу
Парамаribо
Кергелен
Амстердам
о. Сен-Поль
Фолклендские о-ва
Земля Грейгма
Мыс Горн
Мыс Доброй Надежды
Мыс Рессел
Мыс Адмиралтейства
Мыс Ньюкомб
Мыс Ньюмайер
Мыс Ньюмен
Мыс Ньюмарч
Мыс Ньюсом
Мыс Ньюстед
Мыс Ньютон
Мыс Ньюфаундленд
Мыс Ньюфаундленд
Мыс Ньюфаундленд

Разнообразие животного мира

«Черный ящик»

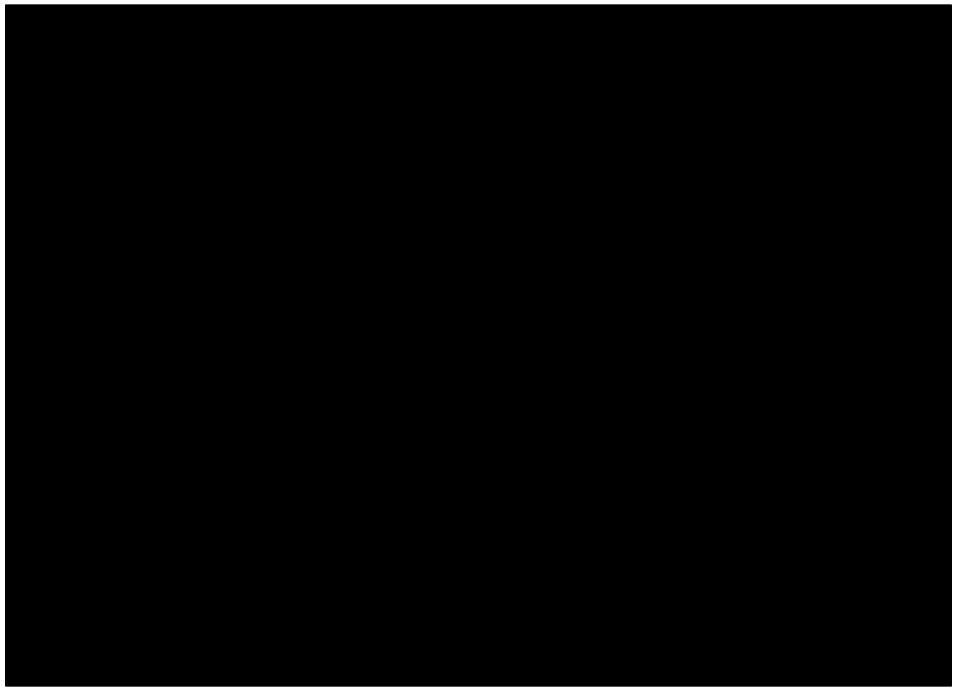

Слон

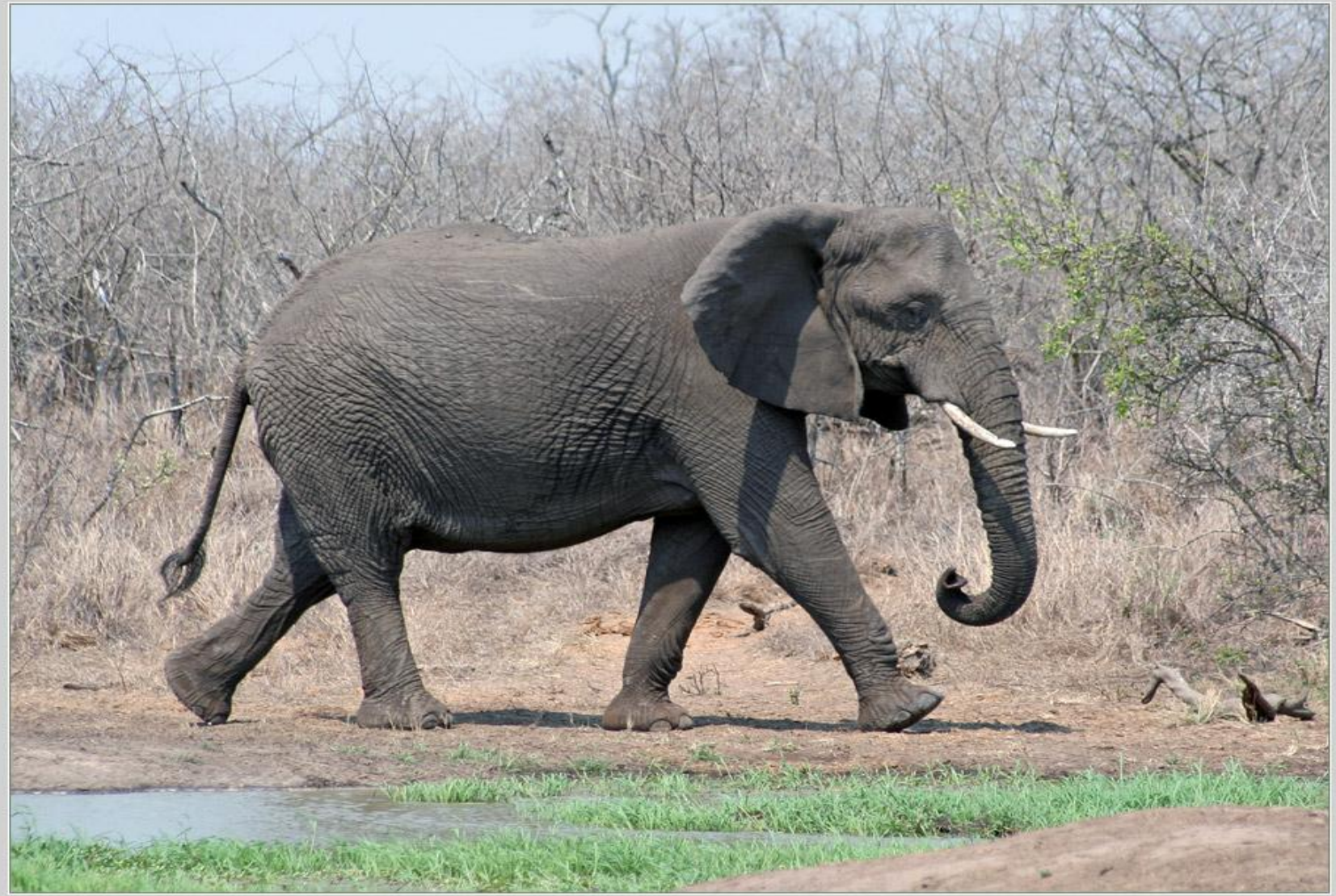

Крокодил

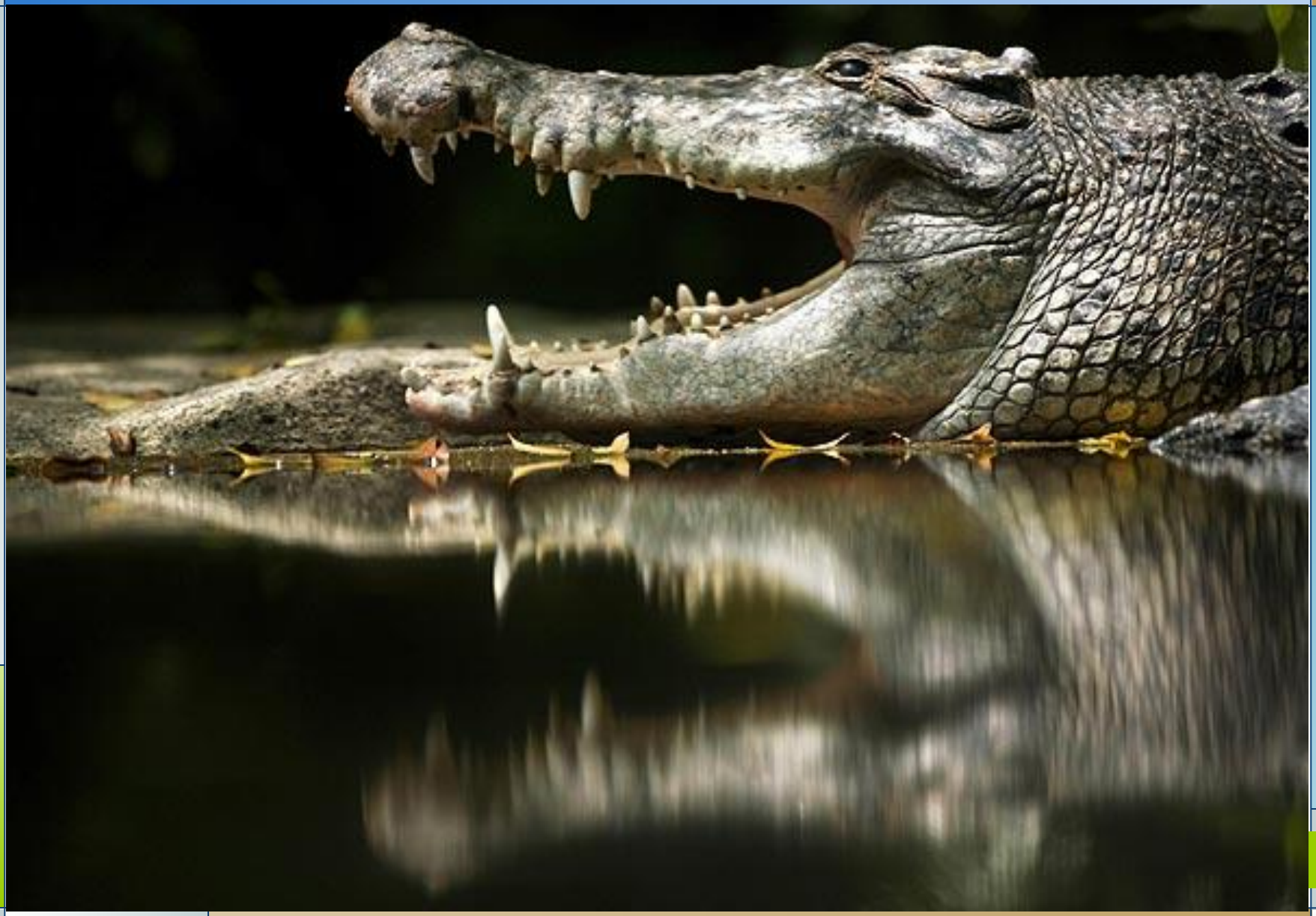

Заяц

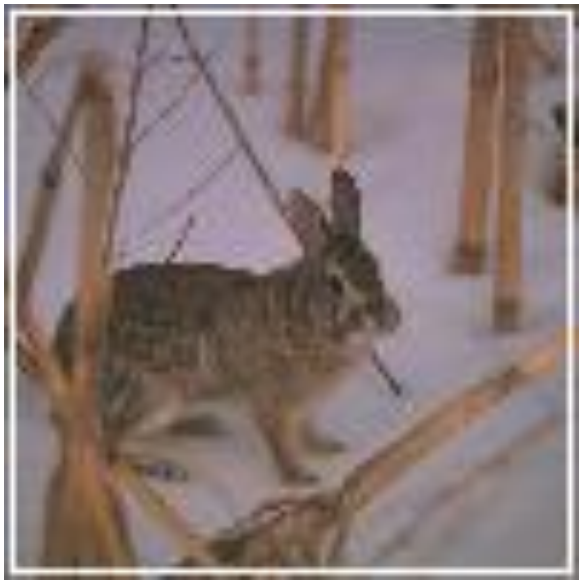

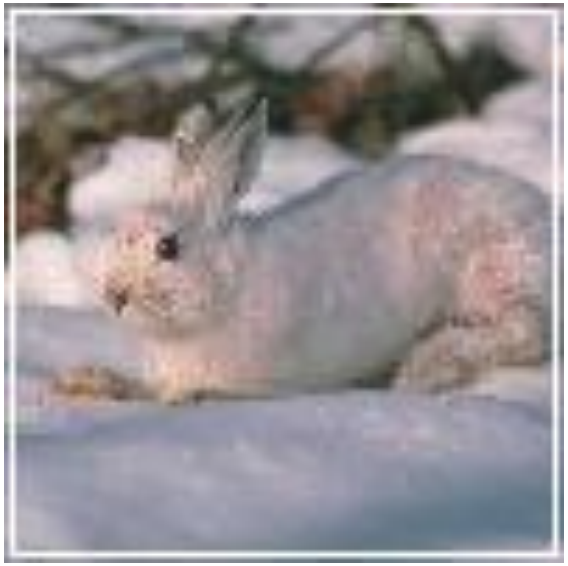

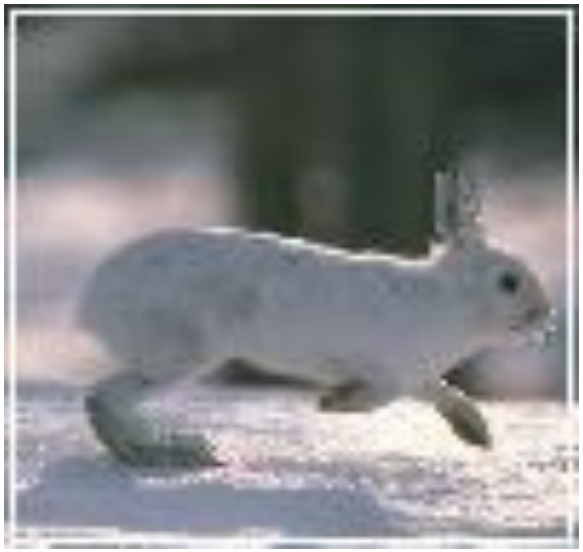

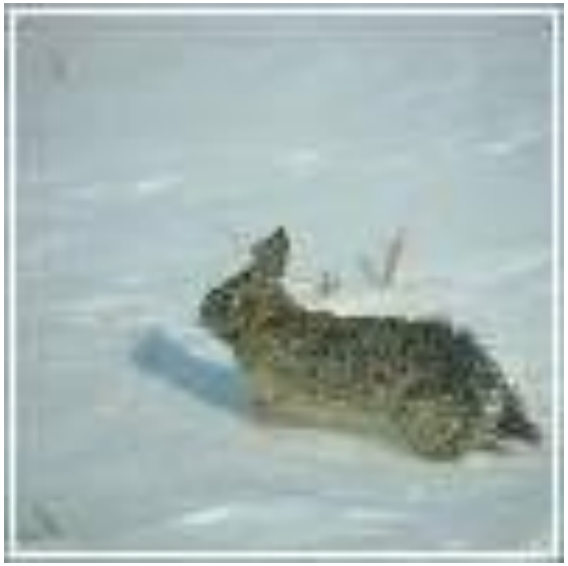

Кит

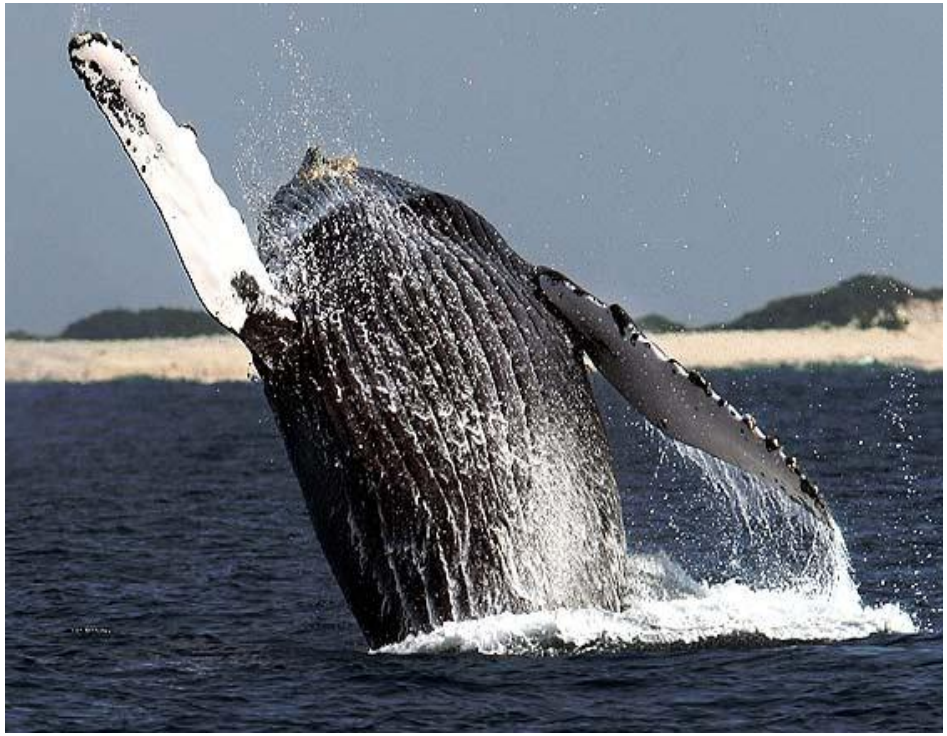

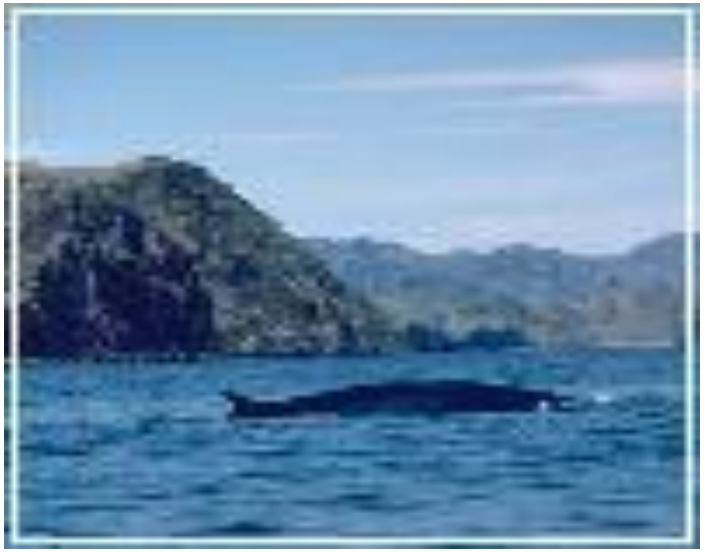

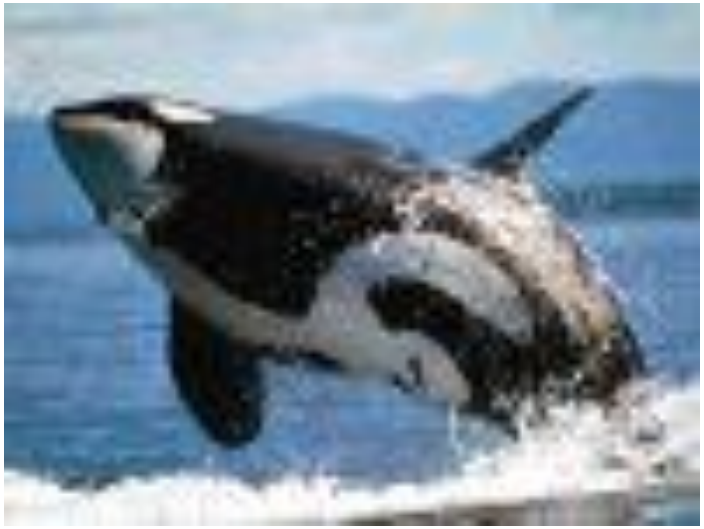

Кенгуру

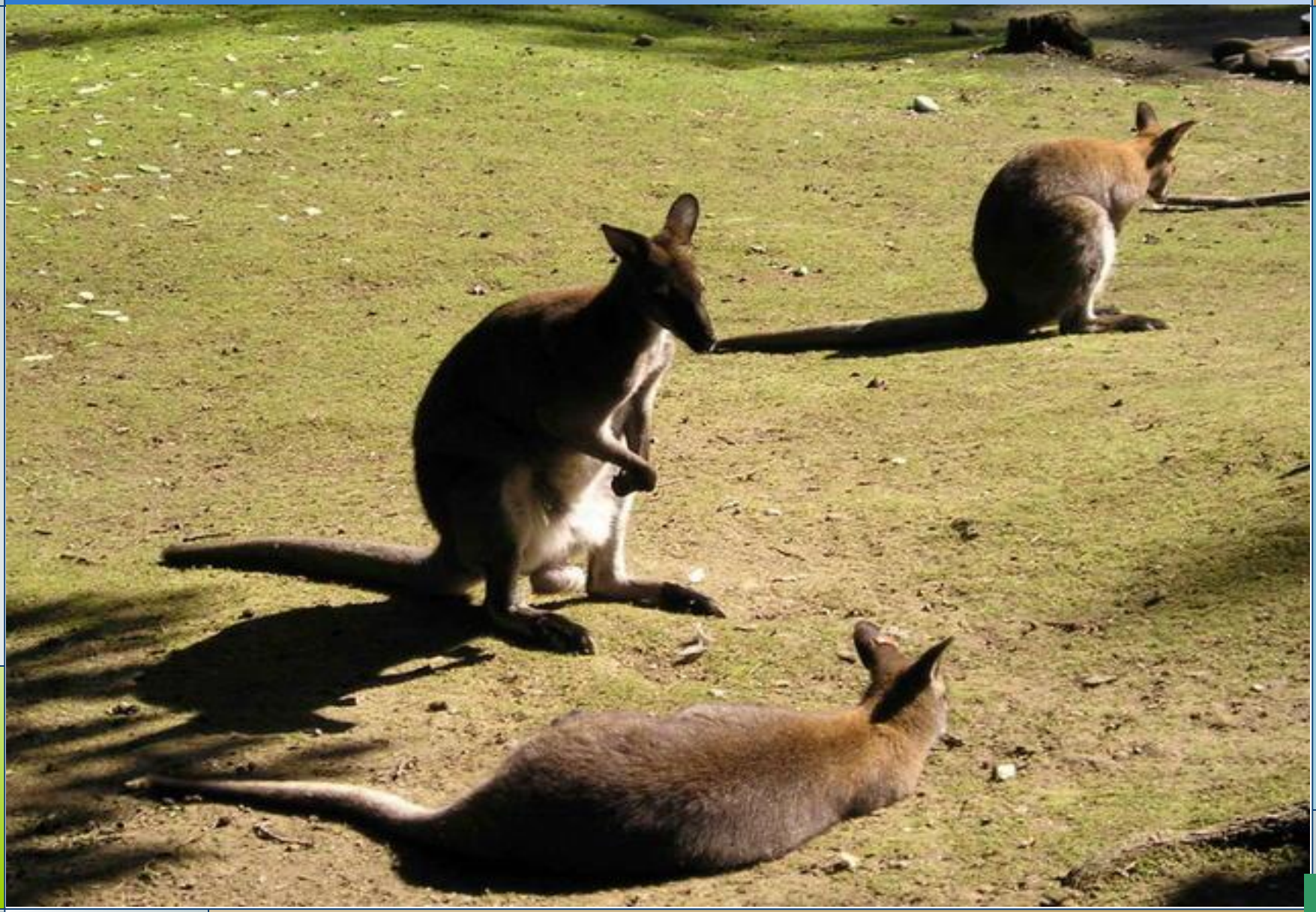

Жираф

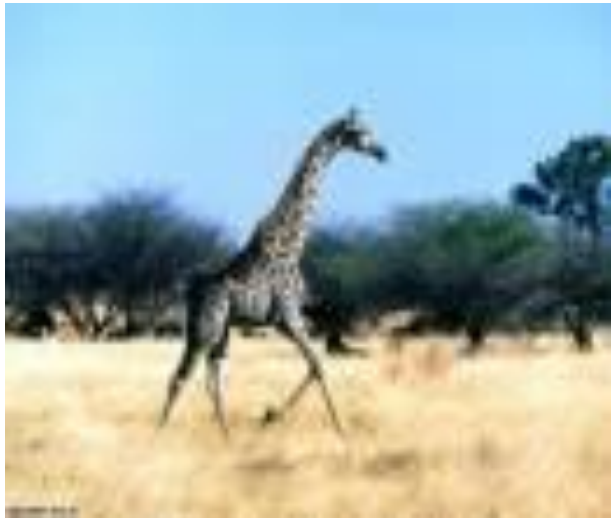

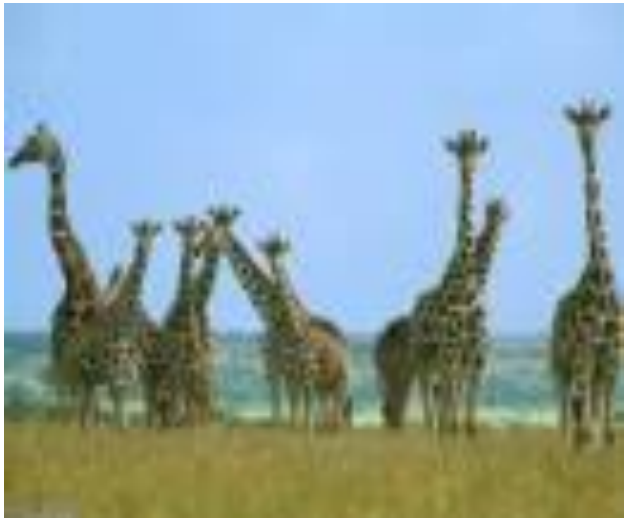

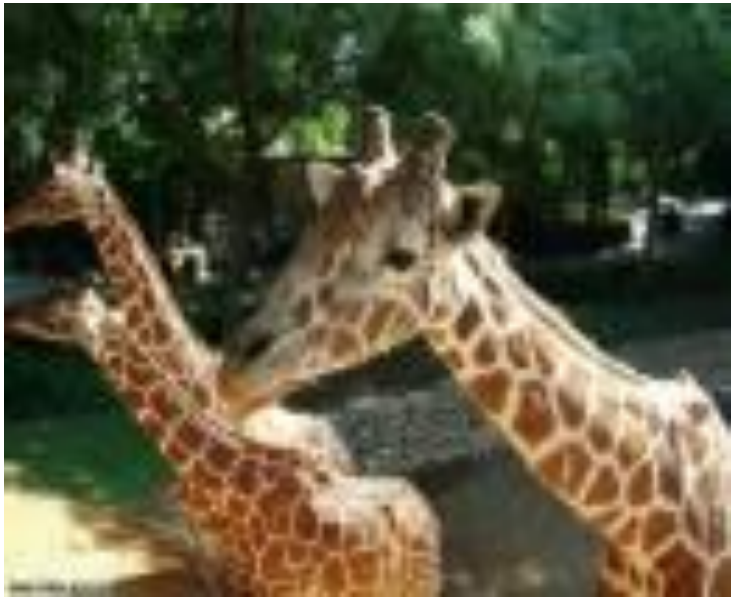

Итоги

Победила команда «Пегас»

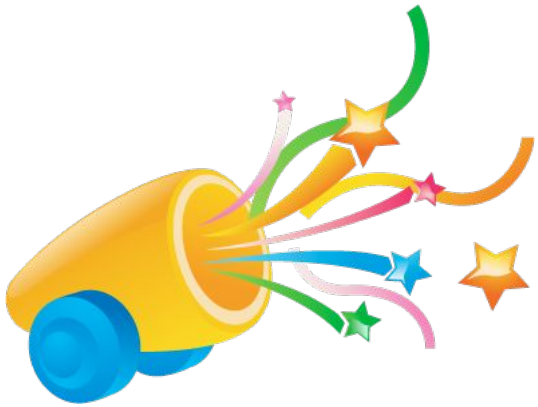

Итоги

Победила команда «Котопёс»

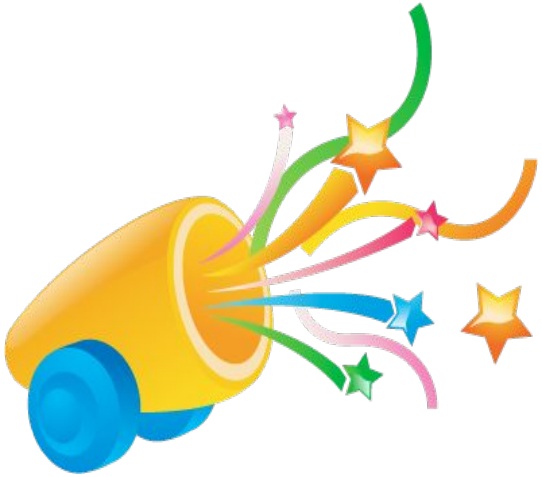

Итоги

Победила команда «Гепард»

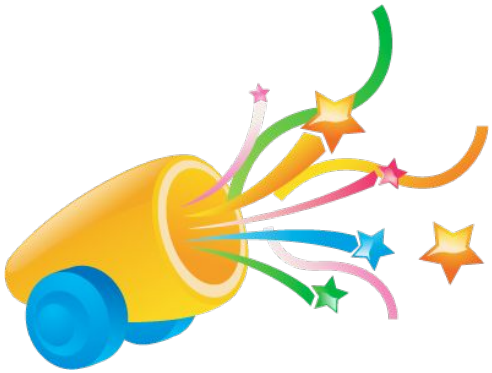

Итоги

Победила дружба

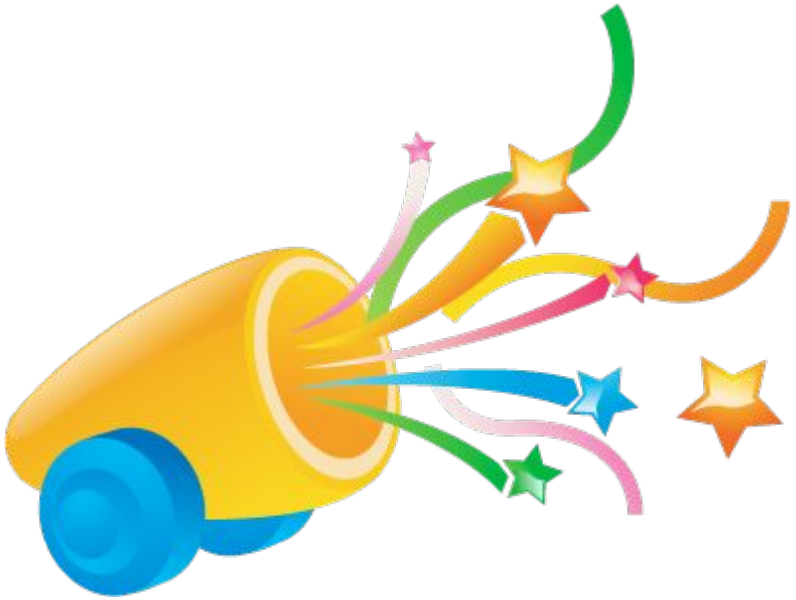

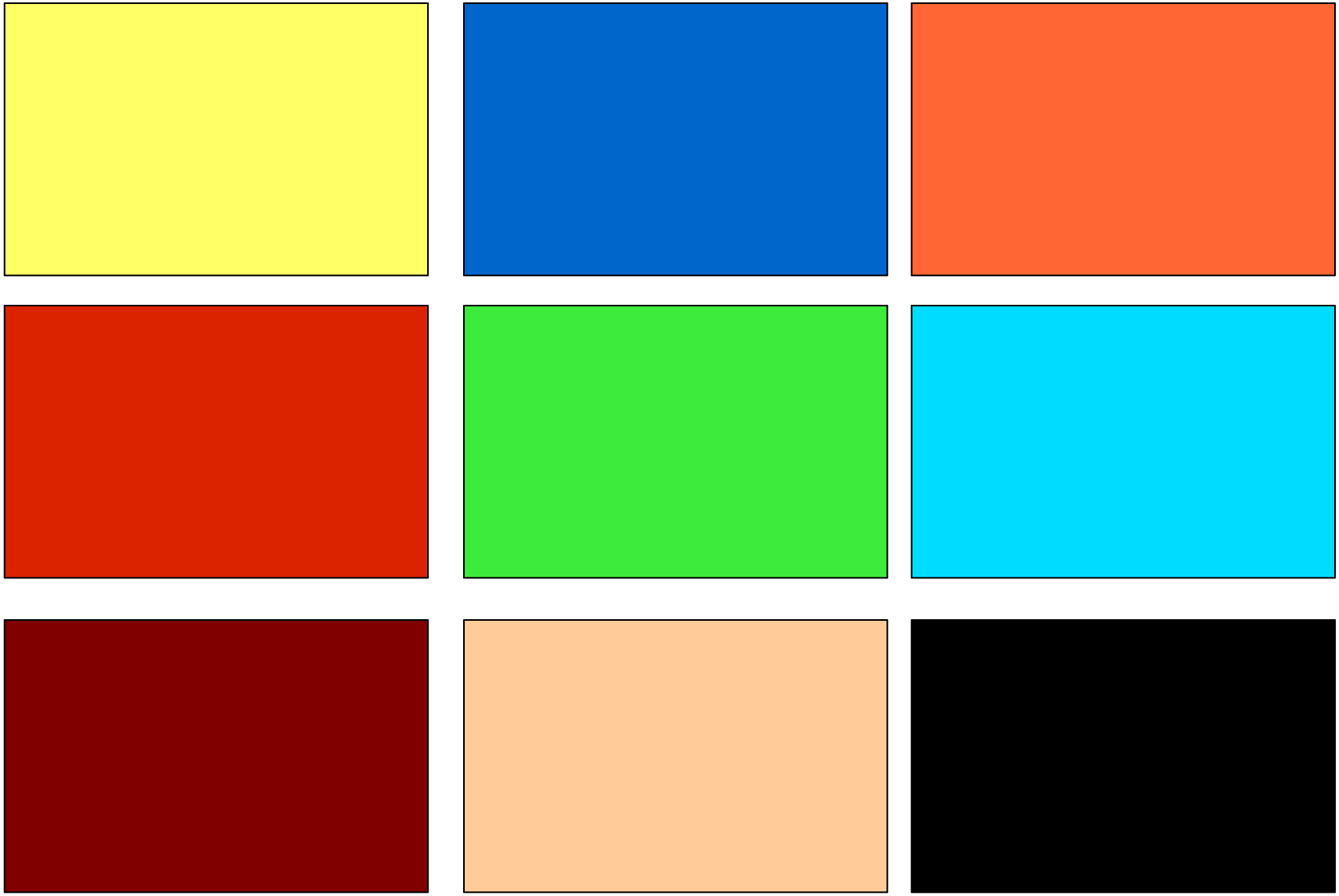

Семя

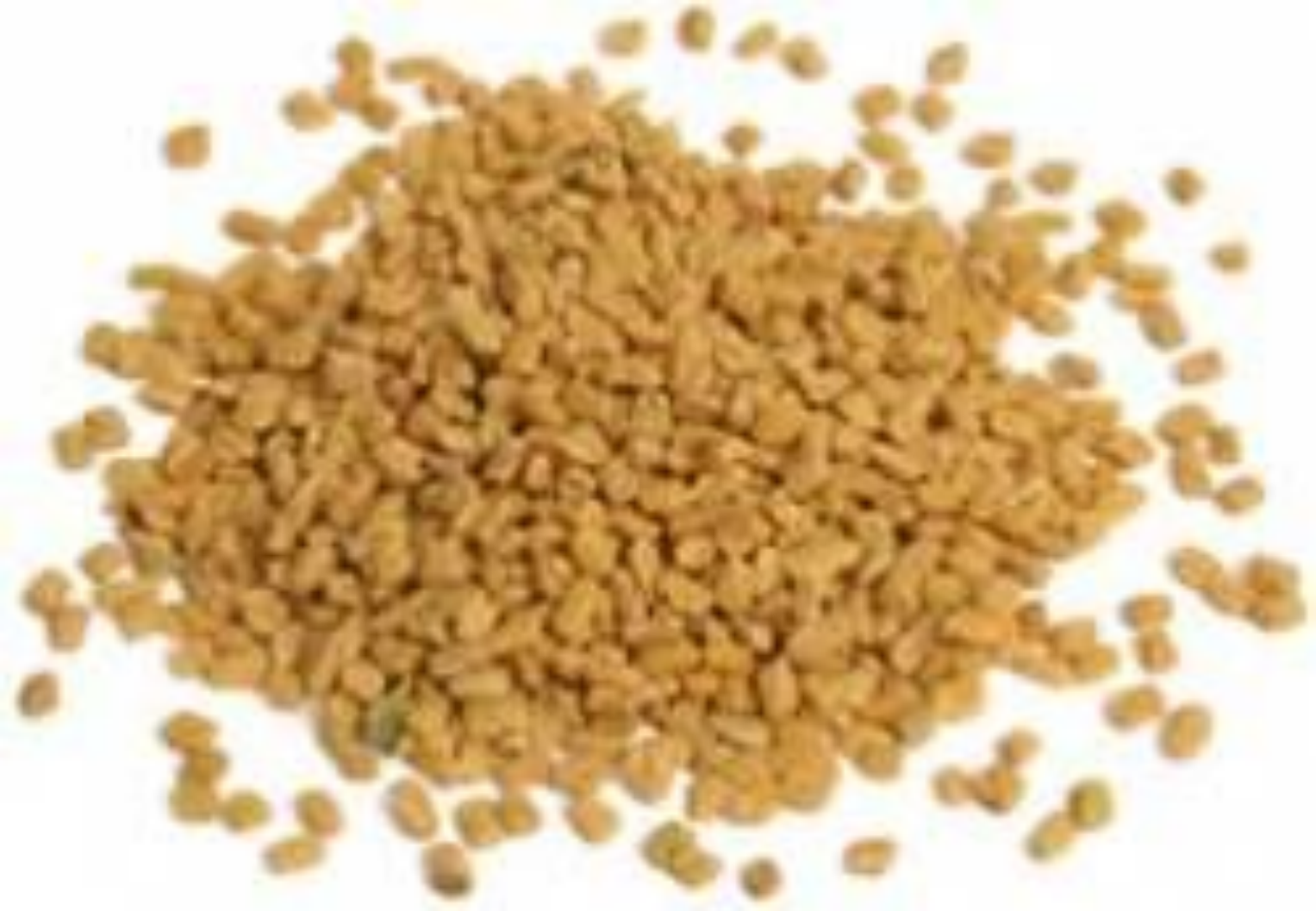

Размножение и распространение

Задание

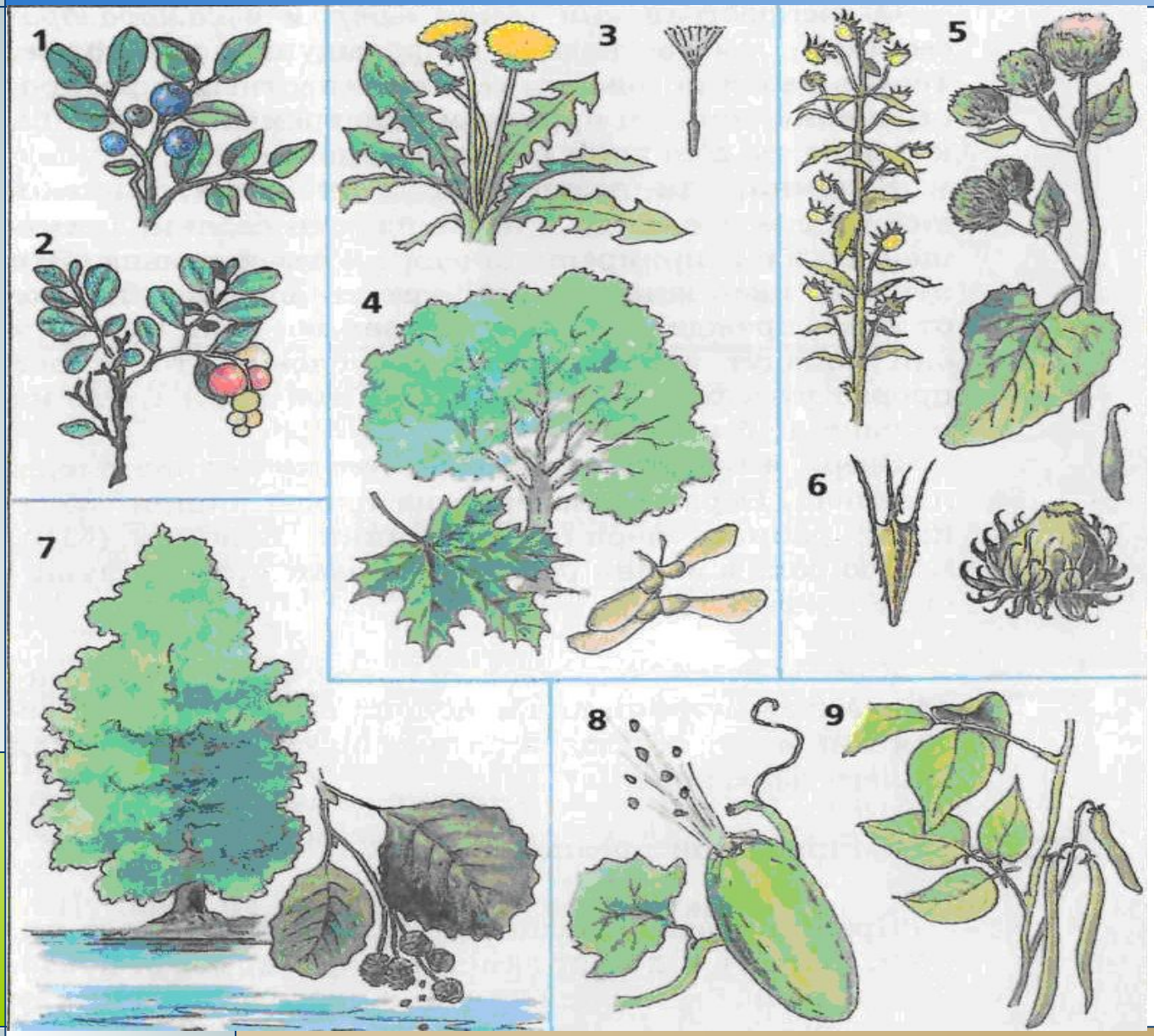

Как распространяются и какие приспособления имеют плоды и семена изображенные на рисунке?

1.Черника

2.Брусника

3.Одуванчик

4.Клён

5.Лапух

6.Череда

7.Ольха

8.Бешенный огурец

9.Фасоль

Земля

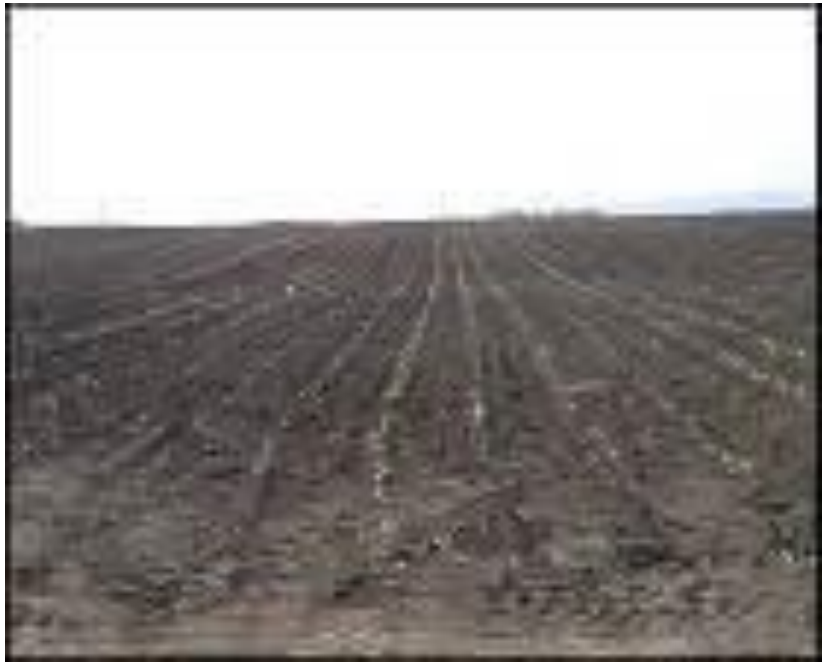

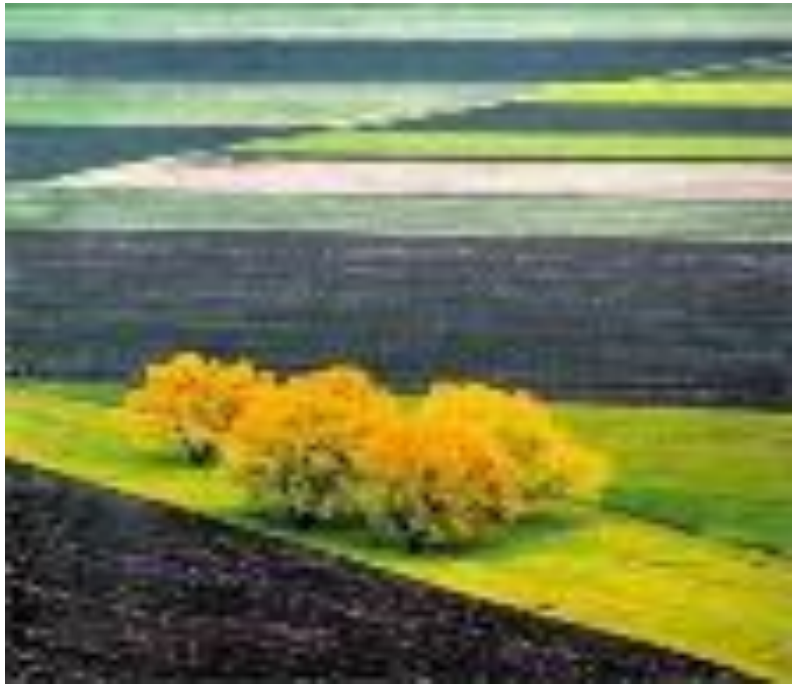

Питание

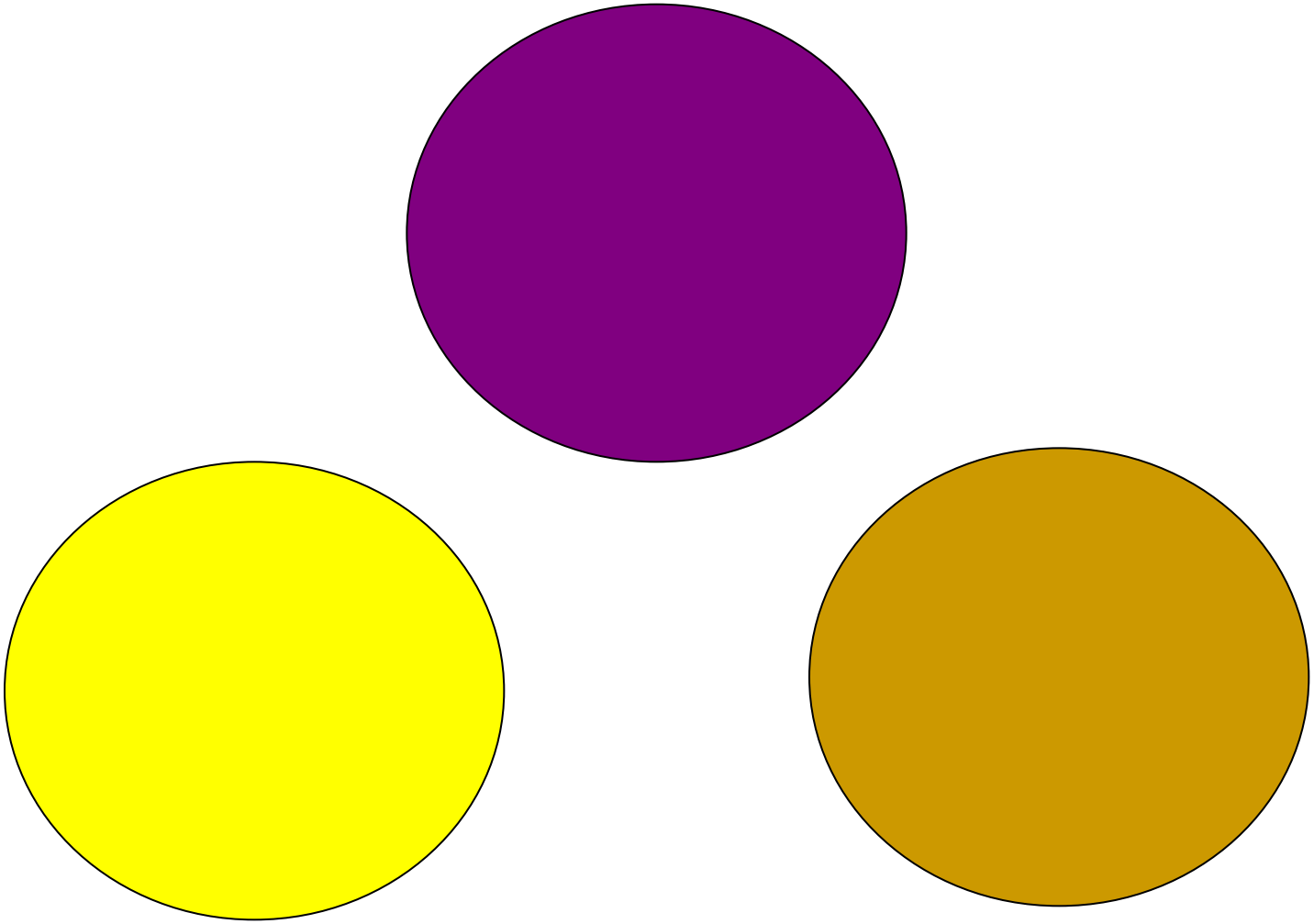

Задание

Нарисуй схему поступления… веществ из корня к

побегу.

Опиши опыт доказывающий содержание…

веществ в почве.

Задание

Нарисуй поступление… веществ из листьев к корню.

Благодаря чему… вещества образуются.

Задание

Нарисуй клетку зеленого листа и назови ее основные части.

Клетки

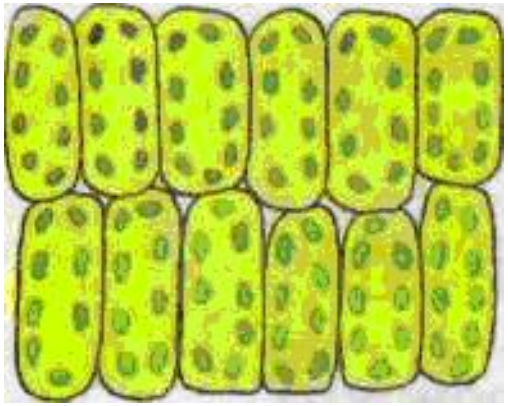

зеленого листа

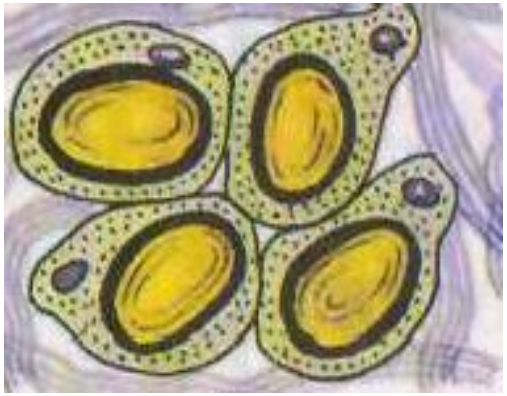

жировой ткани

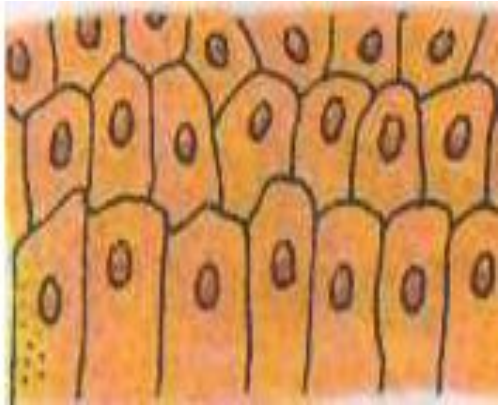

клетки кожи

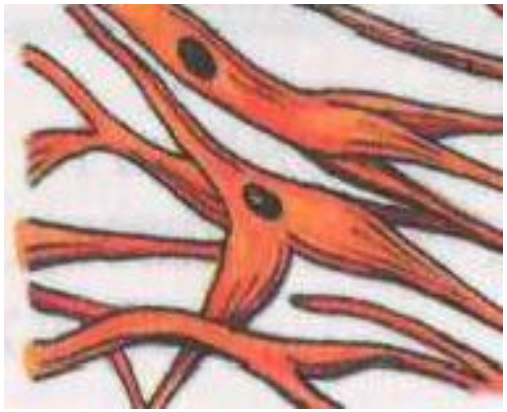

мышечной ткани

Клетка

Задание «Кто быстрей»

Спасибо за внимание!