Теоретическая разминка

1. Чему равна сумма углов в треугольнике?
2. Сформулируйте свойство углов при основании равнобедренного треугольника.
3. Чему равны острые углы равнобедренного прямоугольного треугольника?
4. Сформулируйте свойство катета, лежащего против угла в 30^0.
5. Что называется углом между прямой и плоскостью?
6. Сформулируйте определение прямой перпендикулярной плоскости.

Многогранники

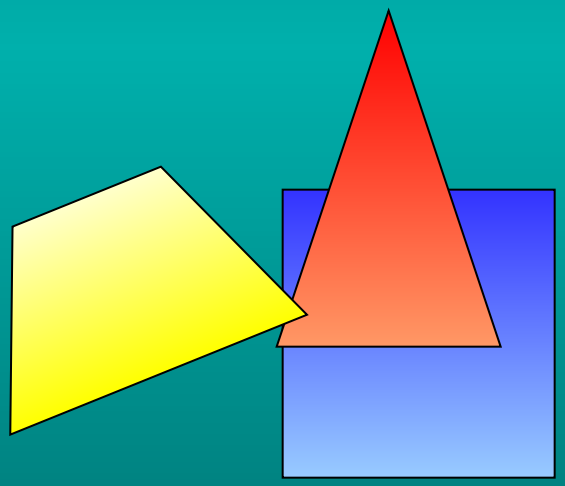

Понятие многогранника. Призма.

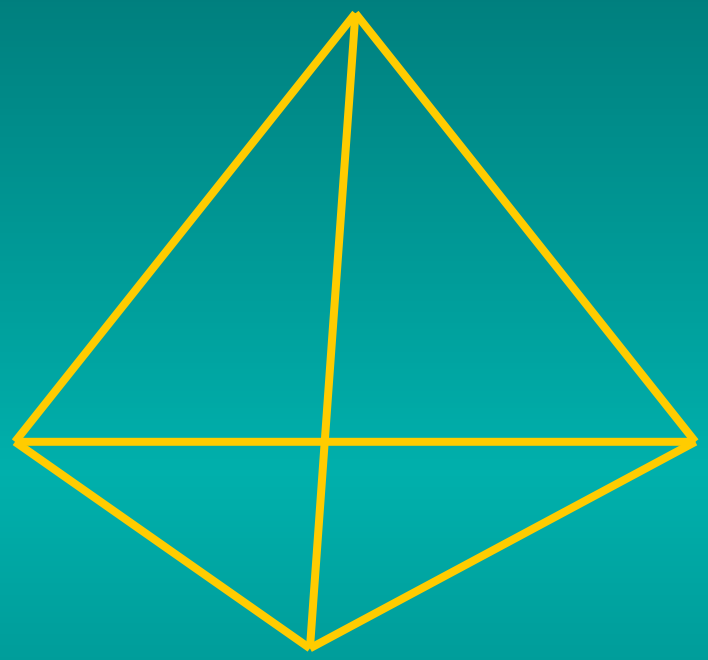

ТЕТРАЭДР

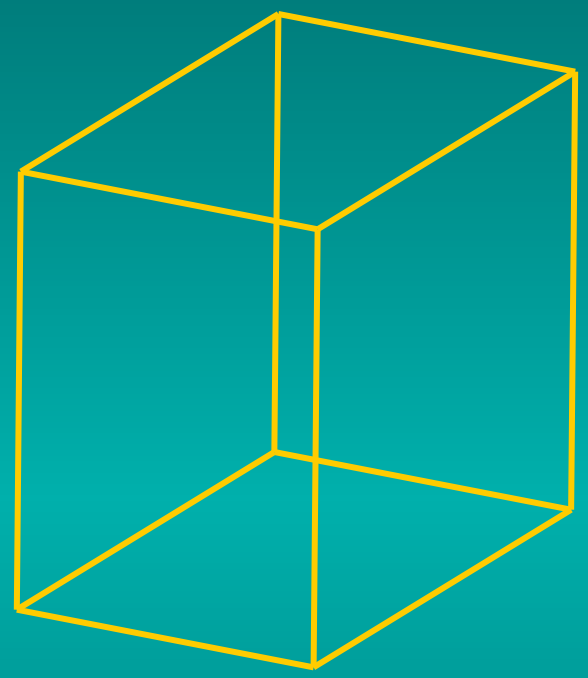

ПАРАЛЛЕЛЕПИПЕД

Поверхность, составленную из многоугольников и ограничивающую некоторое геометрическое тело, будем называть многогранной поверхностью или **многогранником**

Примеры многогранников

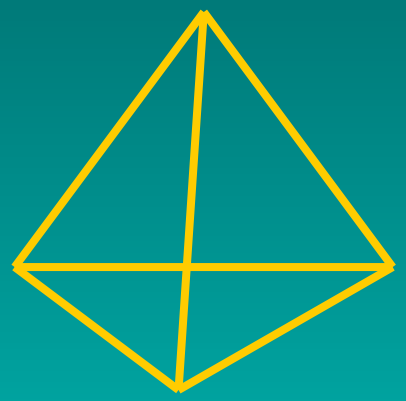

ТЕТРАЭДР

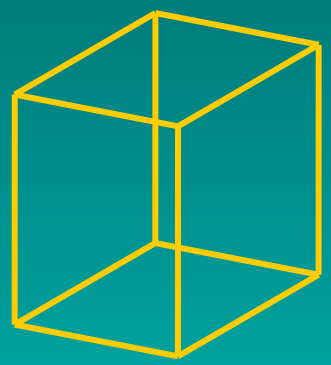

ПАРАЛЛЕЛЕПИПЕД

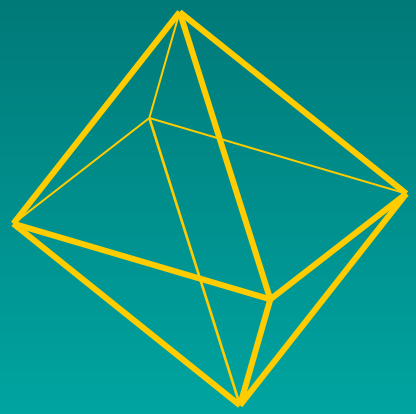

ОКТАЭДР

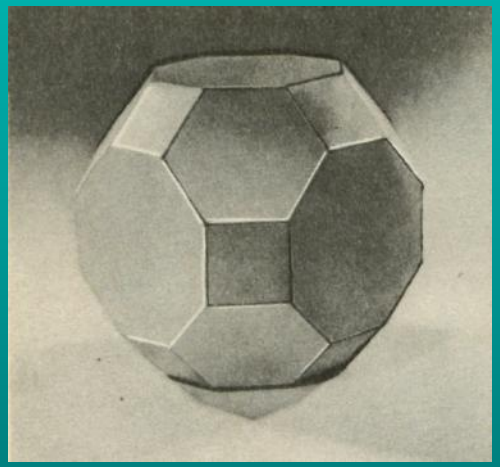

РОМБОУСЕЧЁННЫЙ ИКОСОДОДЕКАЭДР

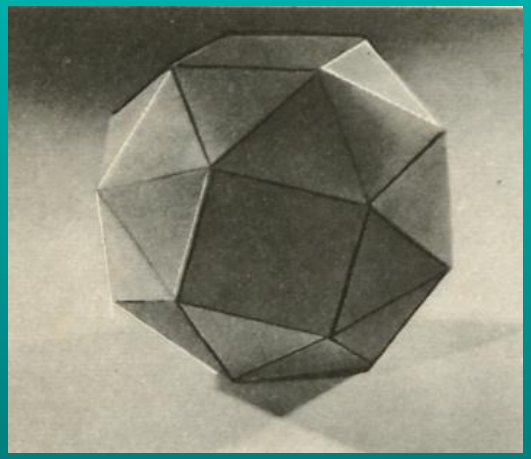

КУРНОСЫЙ КУБ

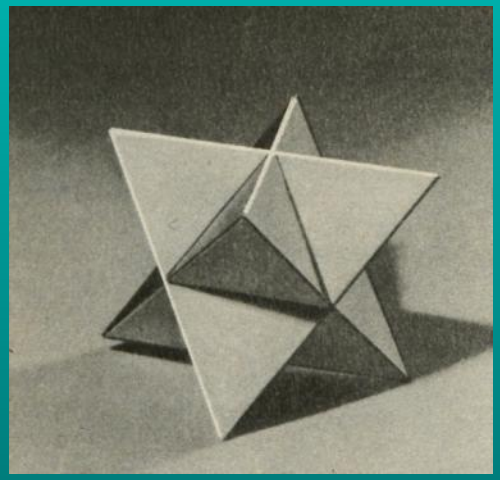

ЗВЁЗДЧАТЫЙ ОКТАЭДР

Выпуклые и невыпуклые многогранники

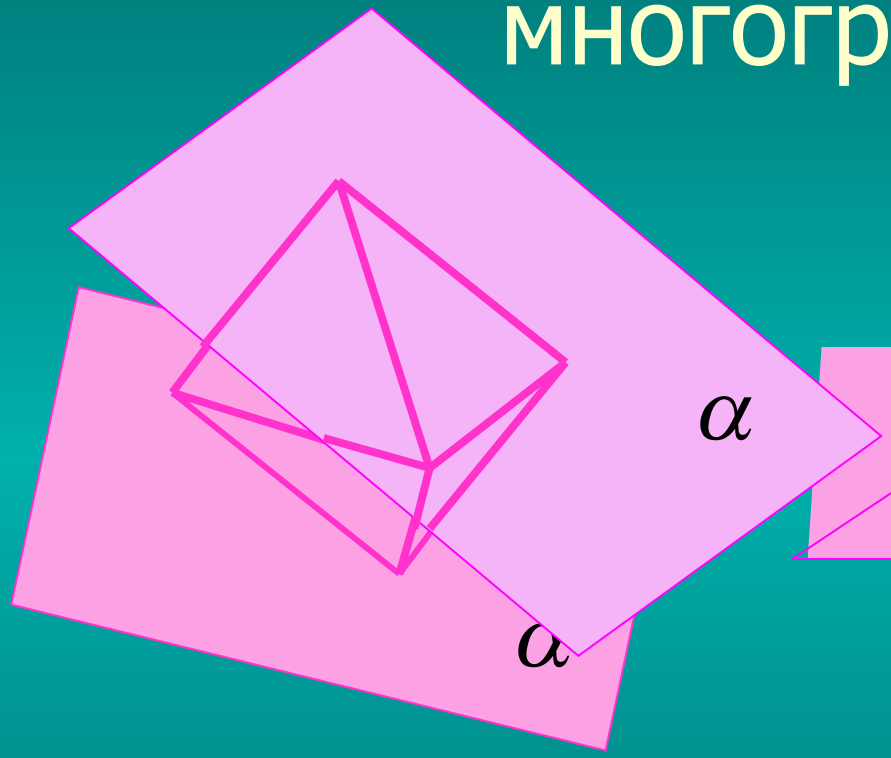

Выпуклый многогранник

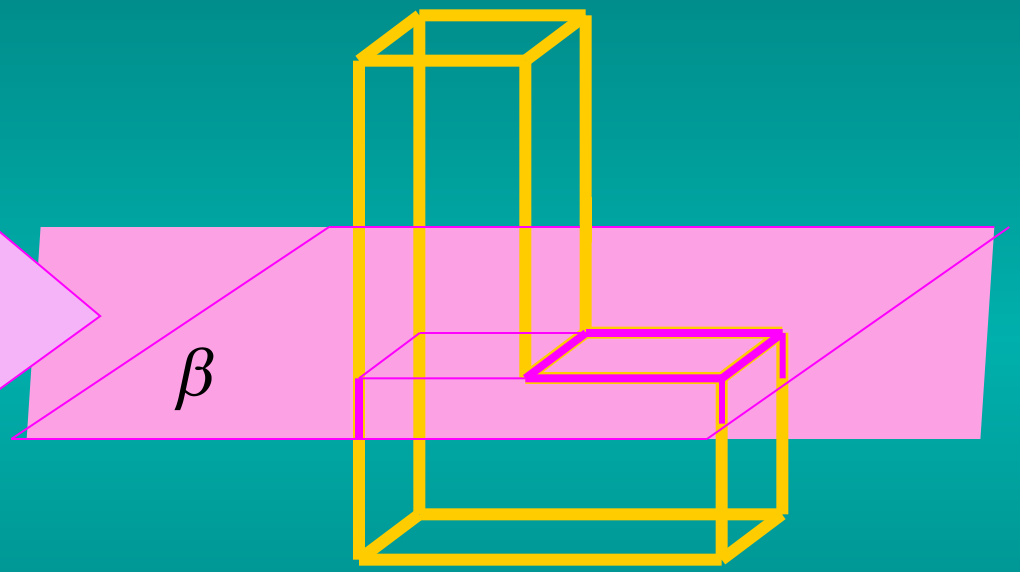

Невыпуклый многогранник

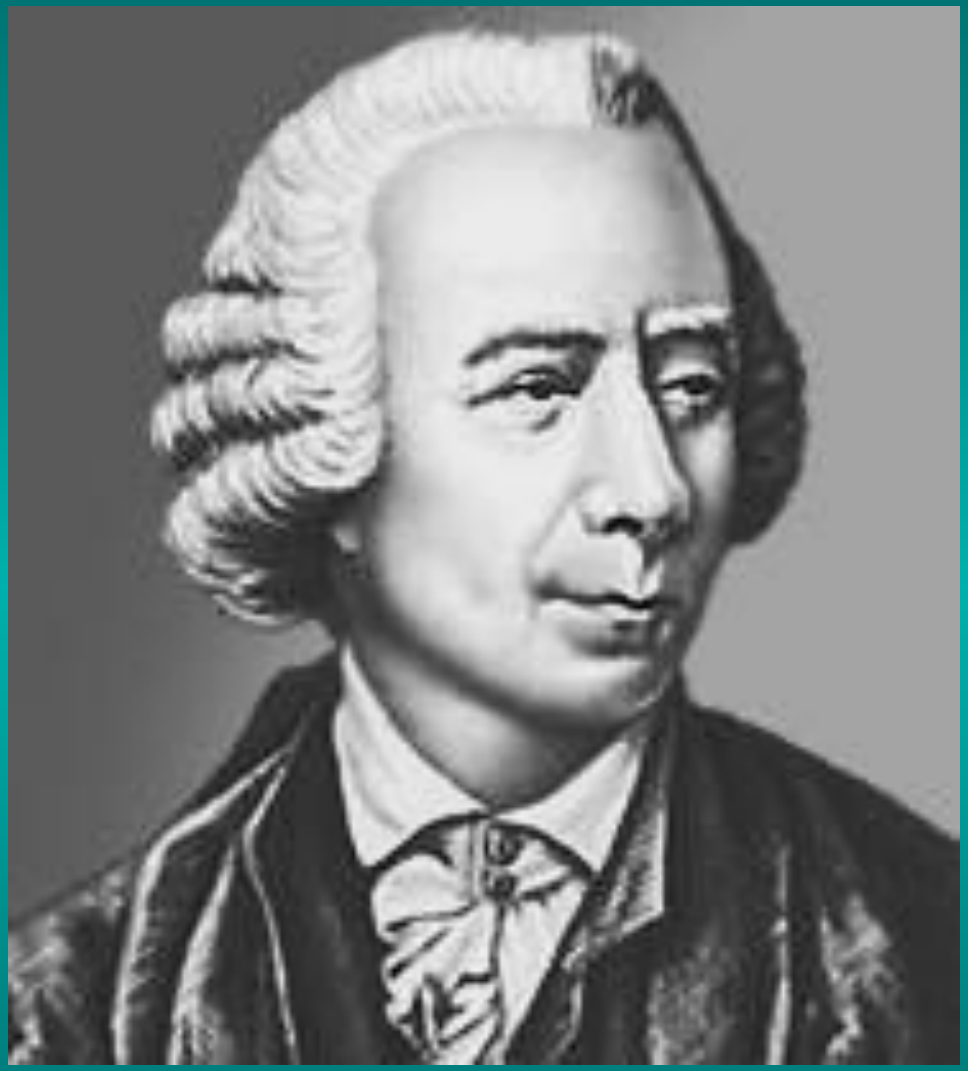

ЭЙЛЕР Леонард (1707-83), математик, механик, физик и астроном. По происхождению швейцарец. В 1726 был приглашен в Петербургскую АН и переехал в 1727 в Россию. Эйлер — ученый необычайной широты интересов и творческой продуктивности. Автор св. 800 работ по математическому анализу, дифференциальной геометрии, теории чисел, приближенным вычислениям, небесной механике, математической физике, оптике, баллистике, кораблестроению, теории музыки и других, оказавших значительное влияние на развитие науки.

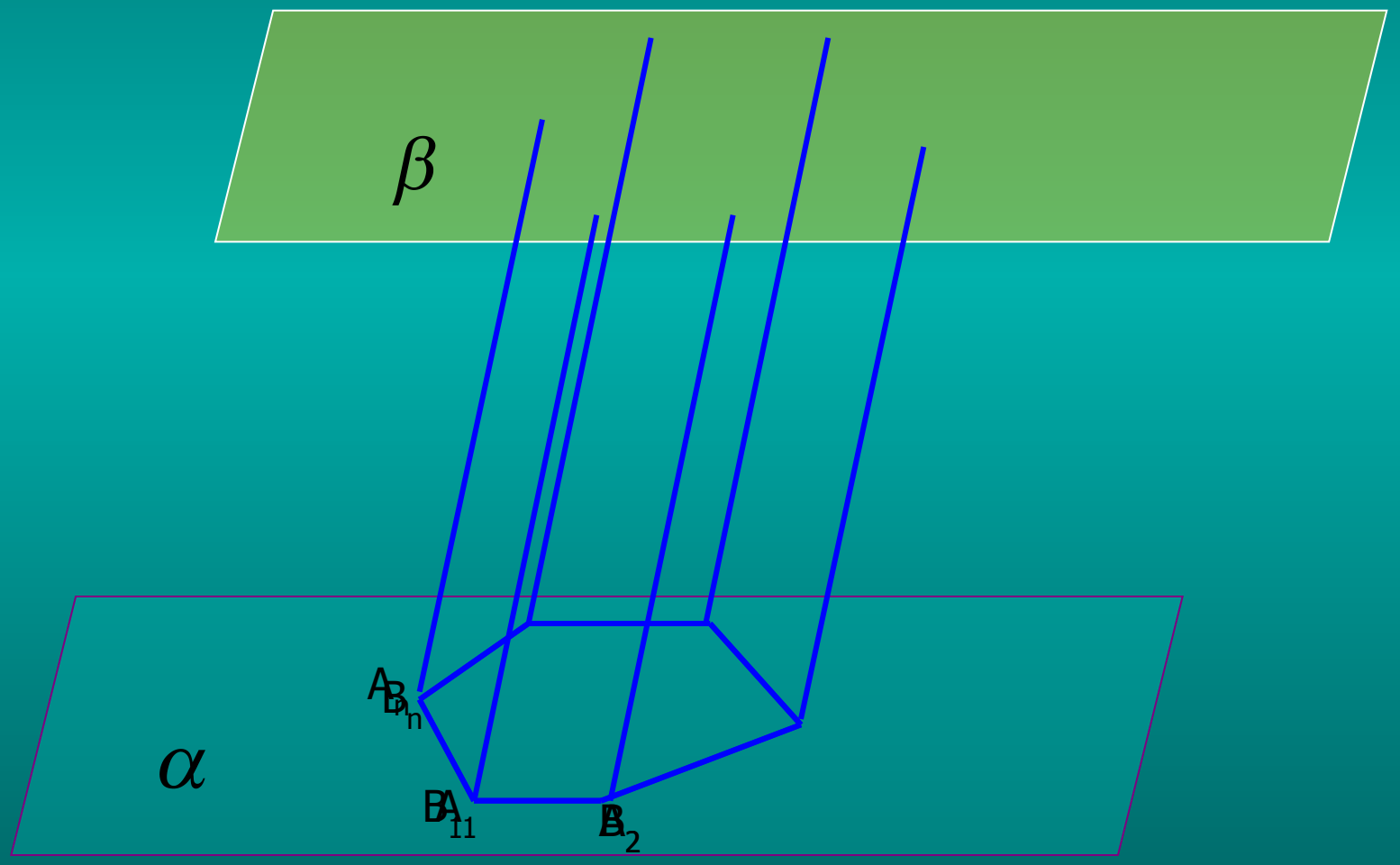
β
α
A
B
n
A
B
1
1
A
B
2
2

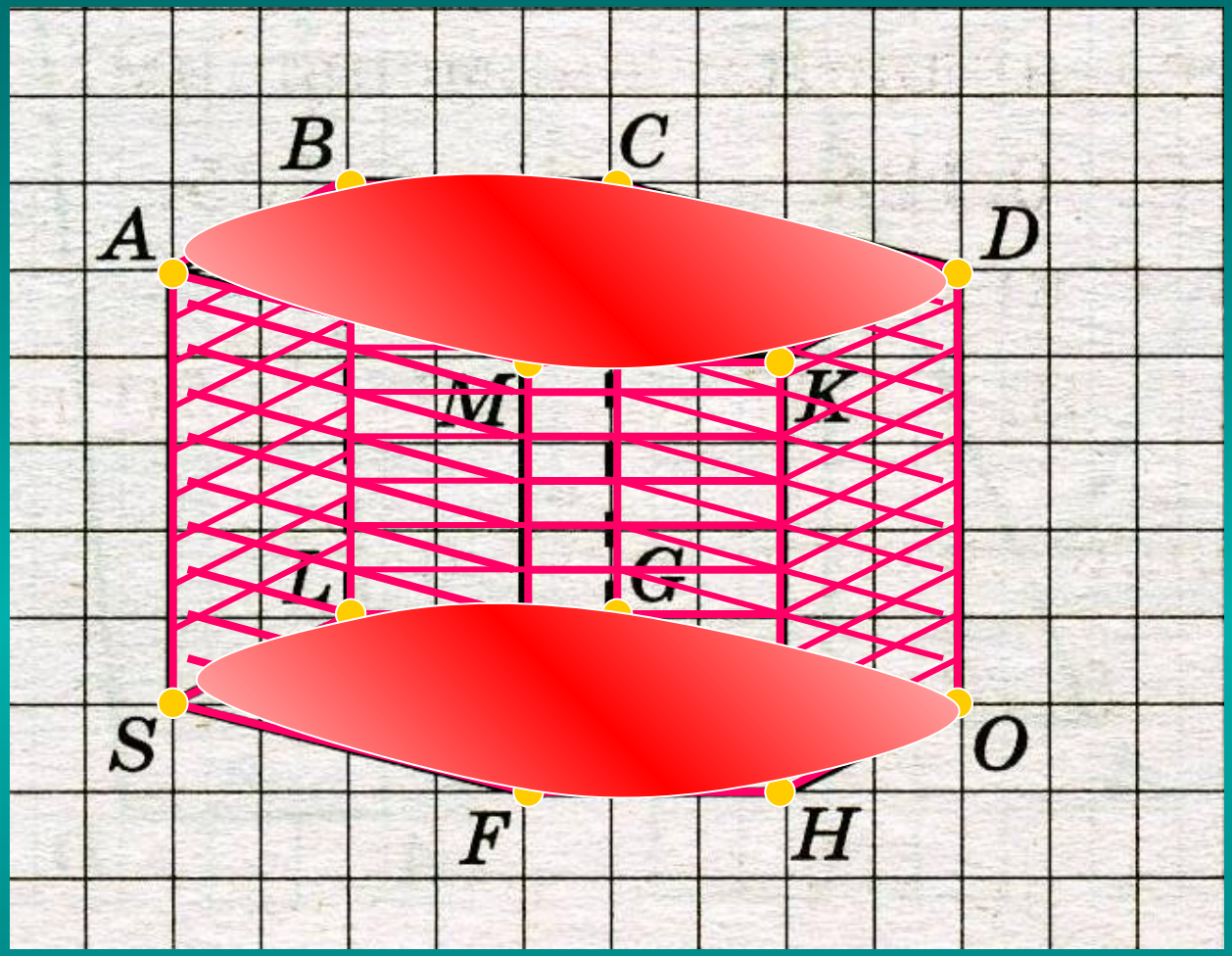

Граней - 8

Рёбер - 18

Вершин - 12

Шестиугольная призма

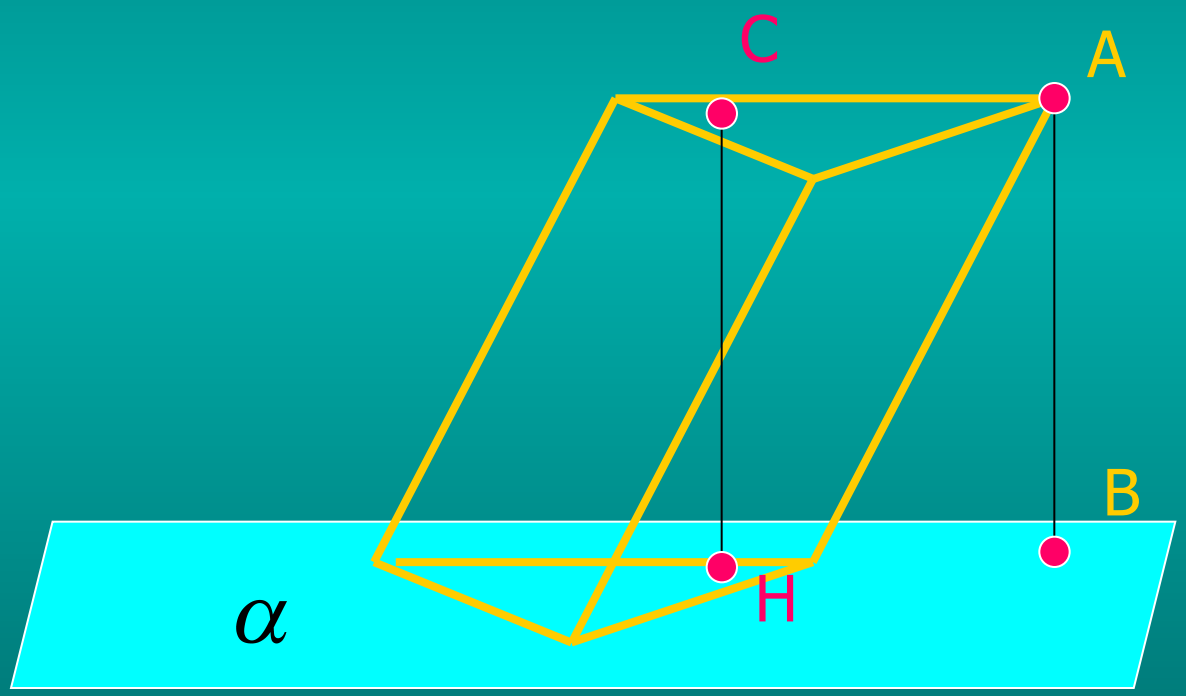

Перпендикуляр, проведённый из какой-нибудь точки одного основания к плоскости другого основания, называется **высотой** призмы.

AB - высота

CH - высота

Призмы

прямые

наклонные

правильные

Прямые призмы

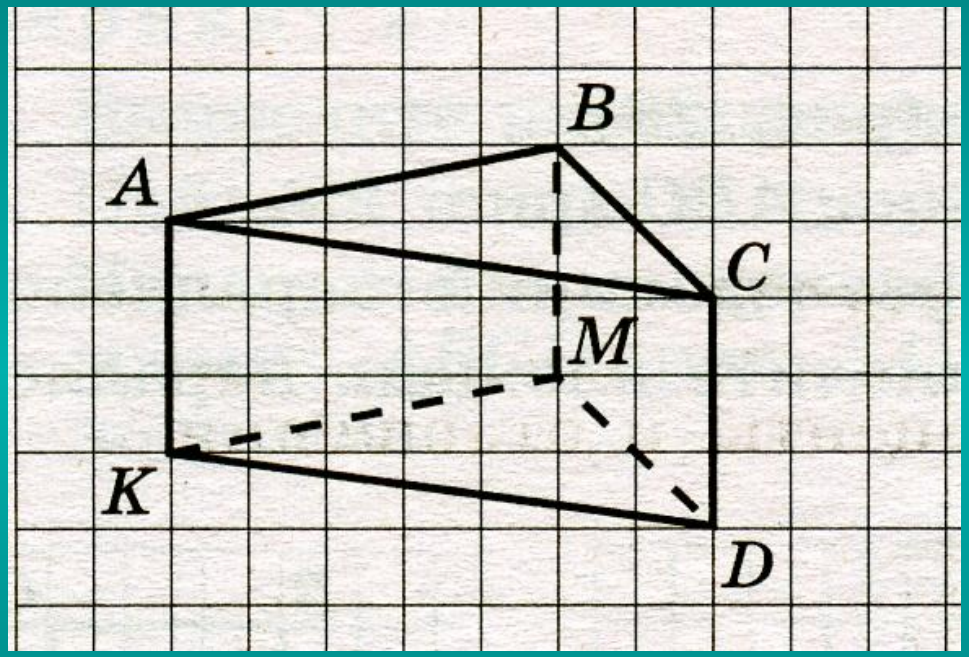

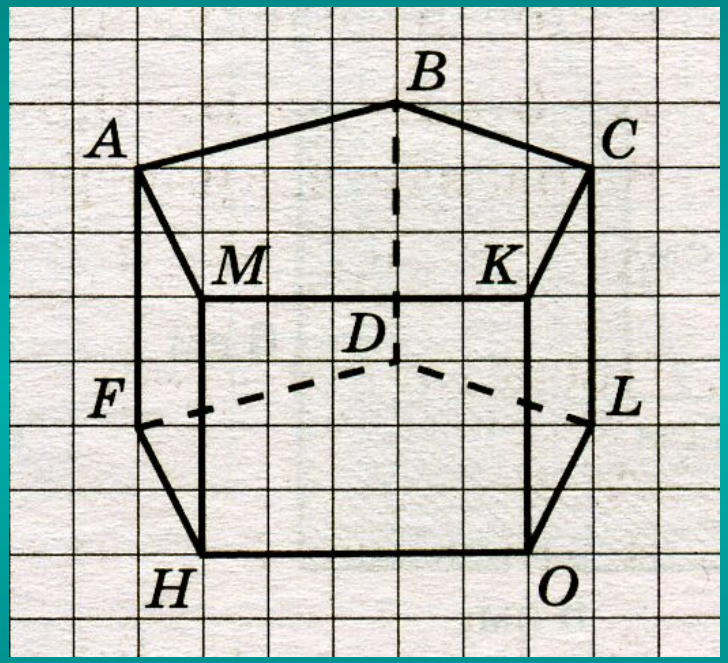

Наклонные призмы

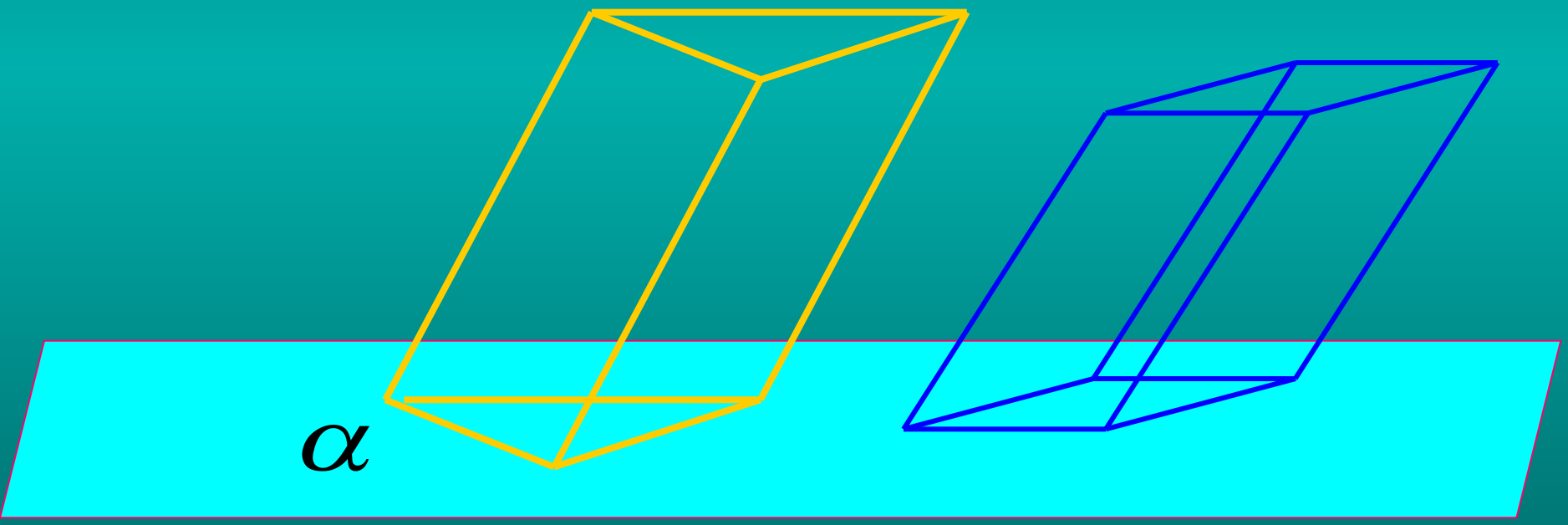

Домашнее задание

определения учить

СПАСИБО ЗА УРОК!