Урок математики,
3 класс

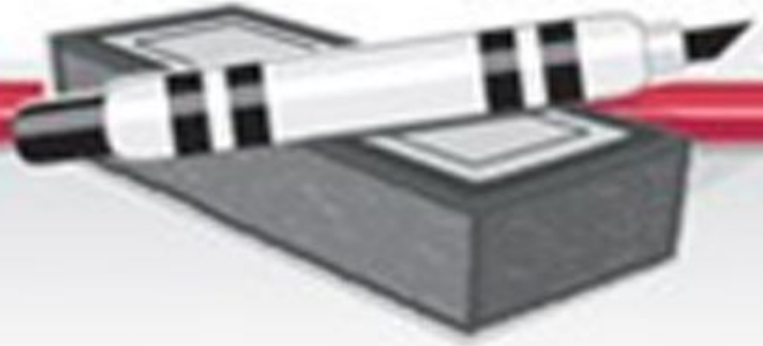

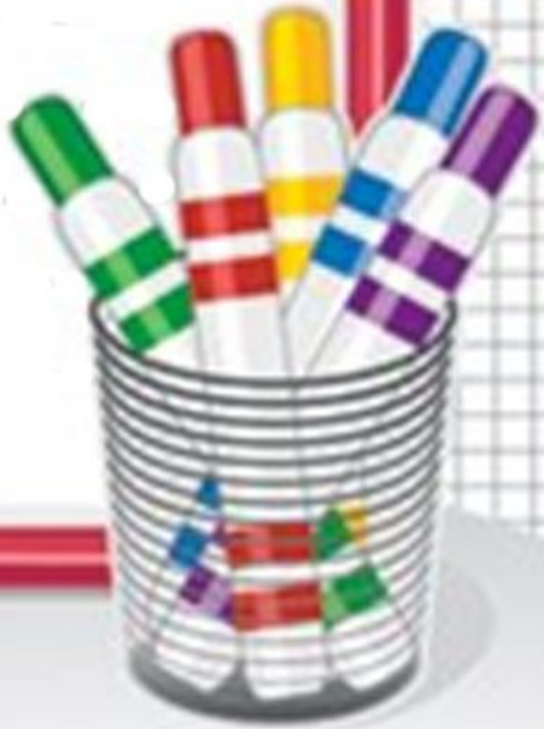

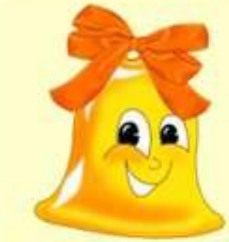

Что такое умножение?
Это умное сложение.
Ведь умней – умножить раз,
Чем слагать всё целый час.
Умножения Таблица
Всем нам в жизни пригодится.
И недаром названа
УМНОжением она!

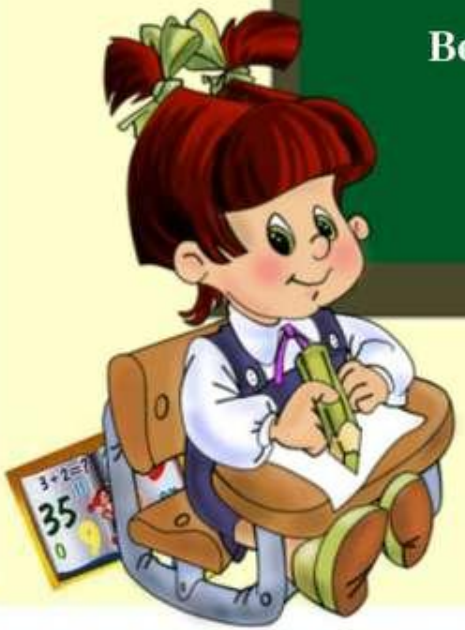

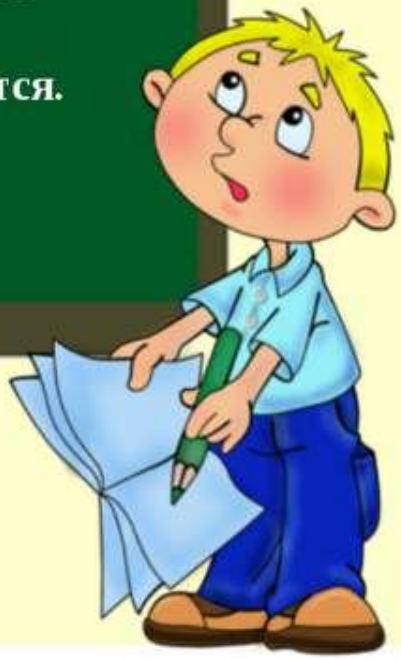

Умножение восьми и на 8, соответствующие случаи деления.

Задачи урока:

- *Составить таблицы умножения и деления с числом 8.*
- *Закреплять умения решать задачи, изученных видов.*

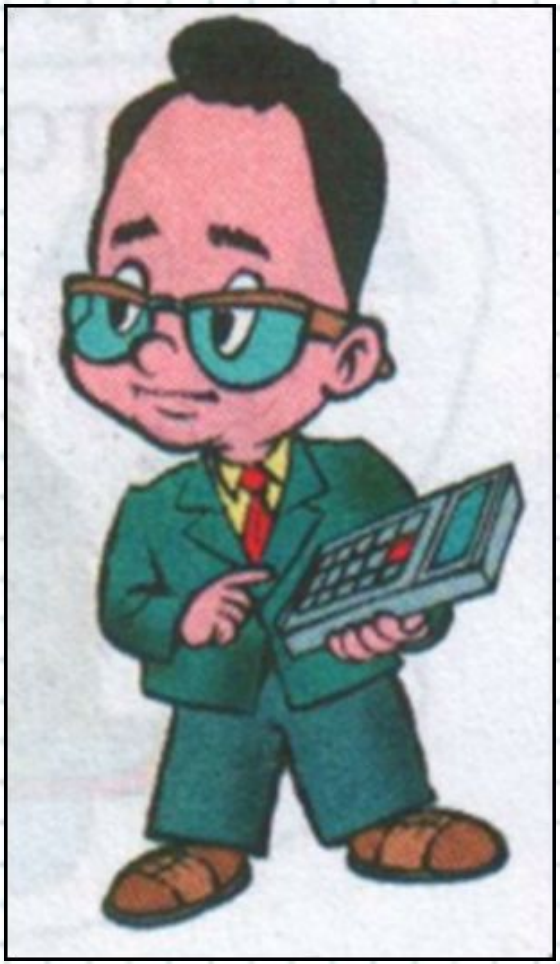

Математическая разминка

На сколько 37 больше, чем 9?

Увеличь 9 в 6 раз.

Уменьши 24 в 6 раз.

Из 48 вычти 3 десятка.

Во сколько раз 100 больше, чем 10?

Найди произведение 5 и 8.

Найди частное чисел 63 и 7.

на 28	н
54	й
4	д
18	ж
в 10 раз	у
40	ы
9	р

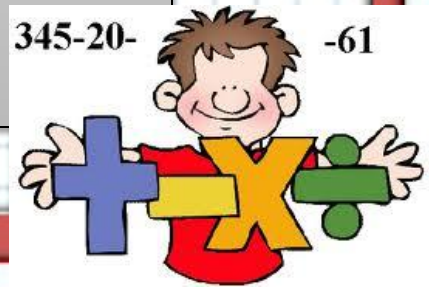

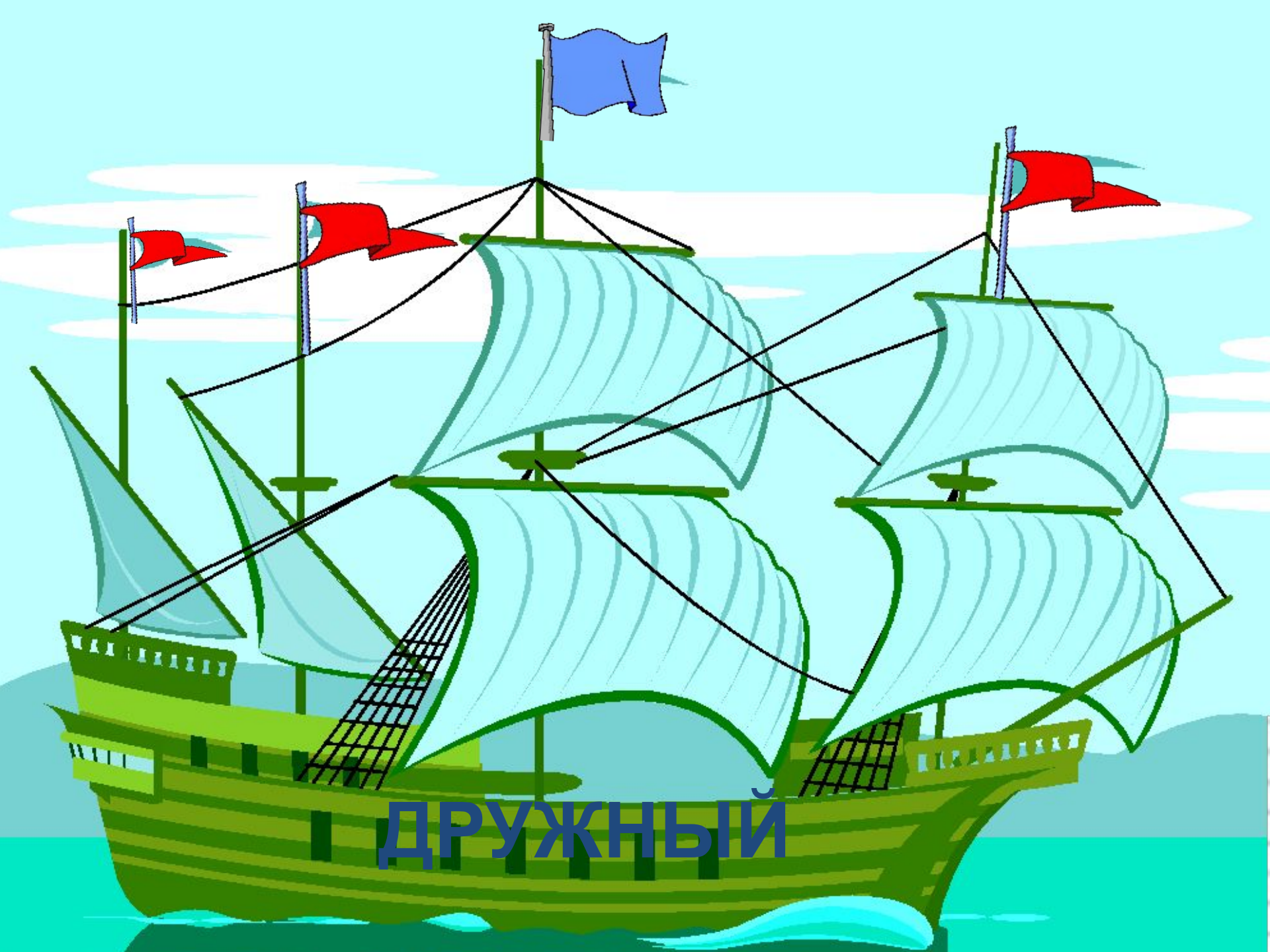
ДРУЖНЫЙ

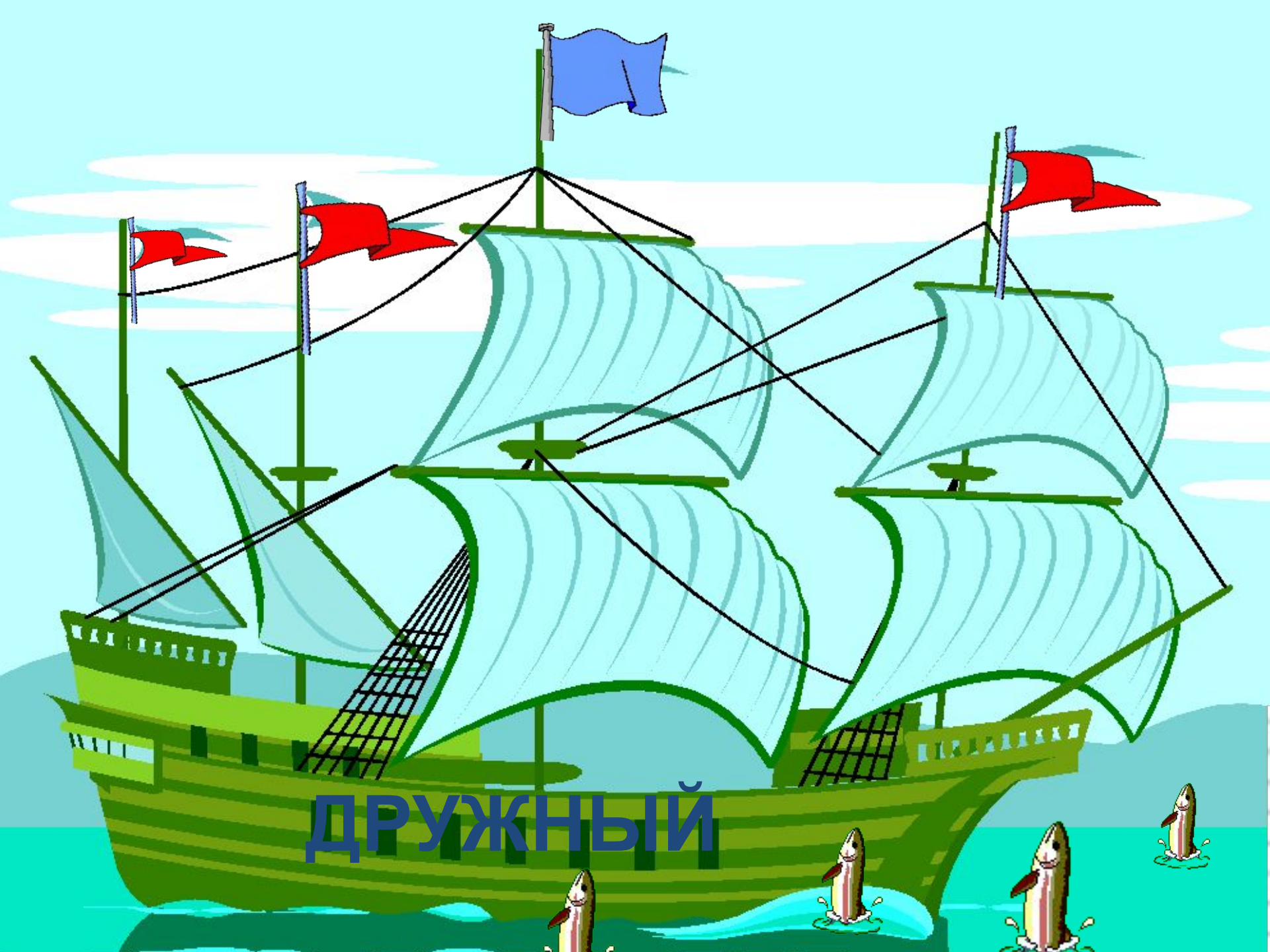
ДРУЖНЫЙ

«Рыбалка»

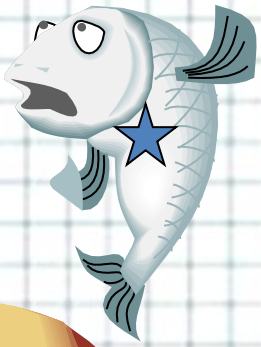

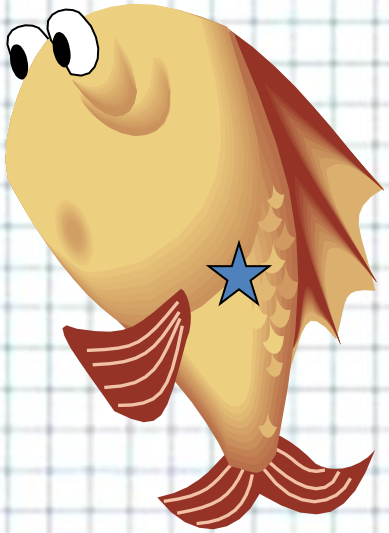

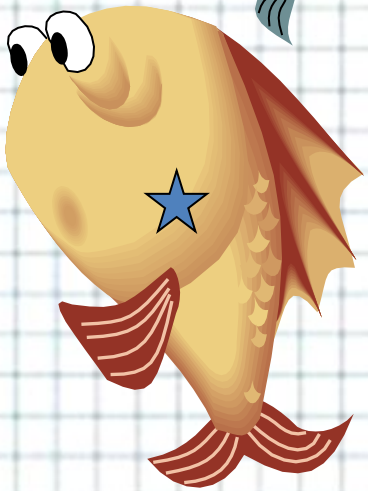

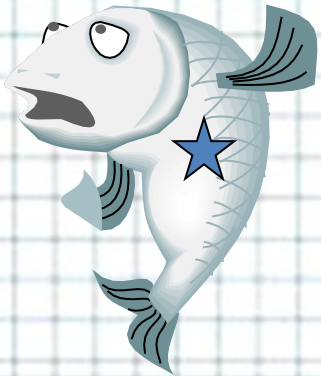

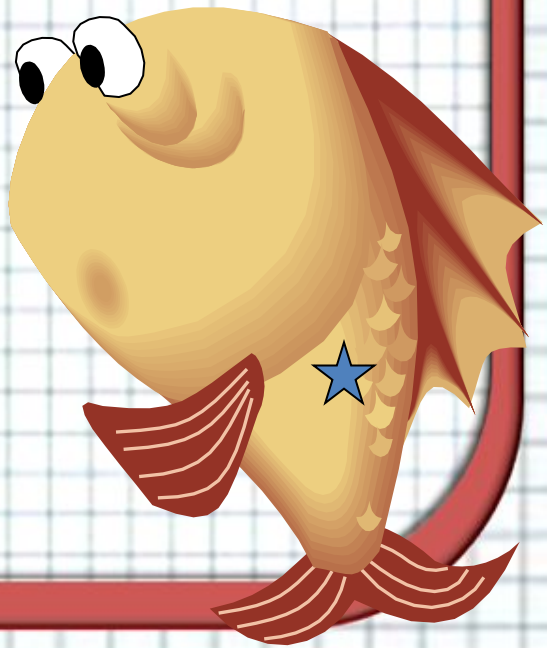

Задача

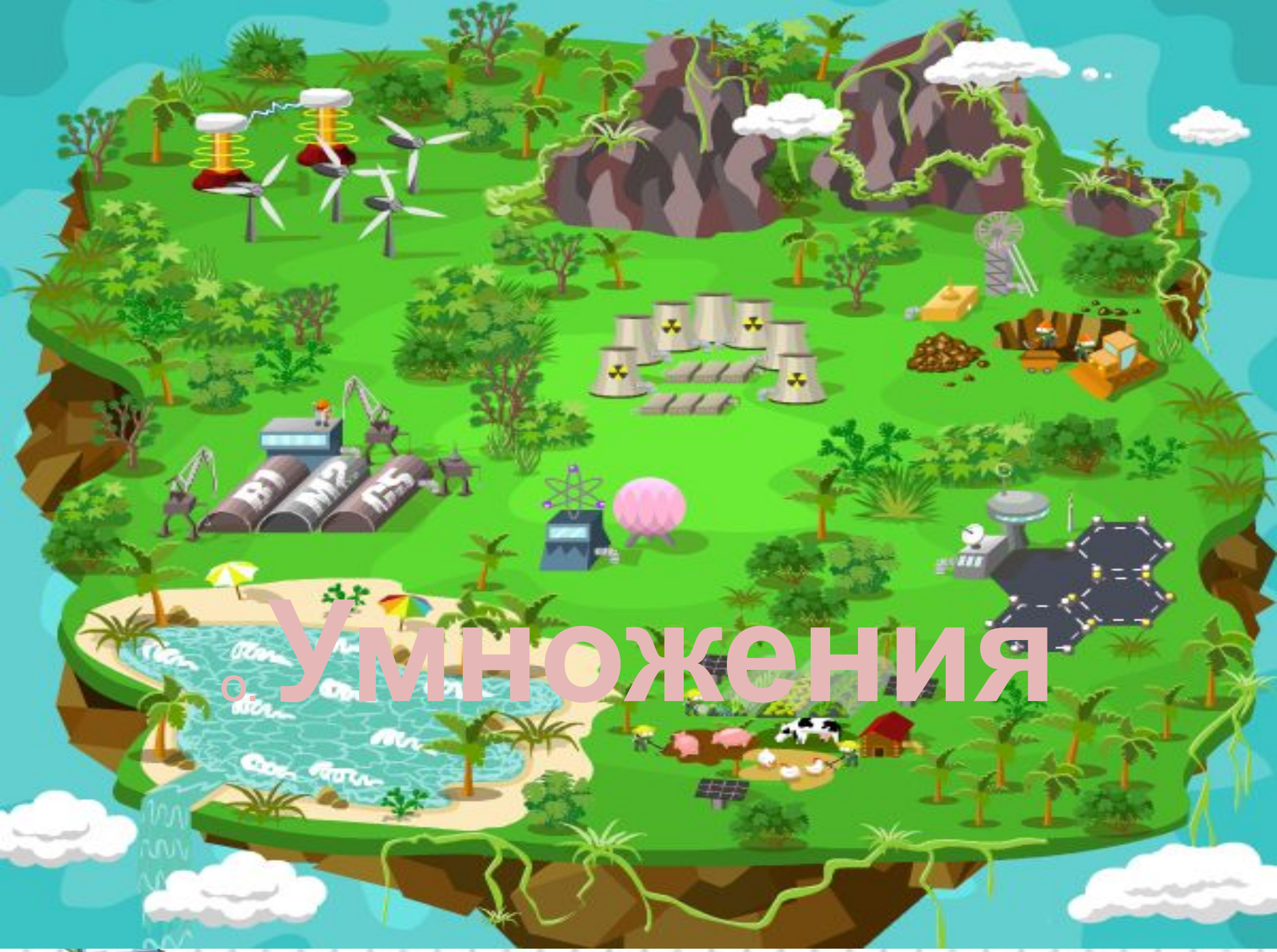

- На воде плавали 5 чаек, а в небе летало в 4 раза больше. Сколько чаек летало в небе?

9 ноября.
Классная работа.

Умножения

ТАБЛИЦА УМНОЖЕНИЯ И ДЕЛЕНИЯ С ЧИСЛОМ 8

8 X 2 = 16

8 X 3 = 24

8 X 4 = 32

8 X 5 = 40

8 X 6 = 48

8 X 7 = 56

8 X 8 = 64

8 X 9 = 72

8 X 8 = 64

8 X9 = 72

64 : 8 = 8

72 : 8 = 9

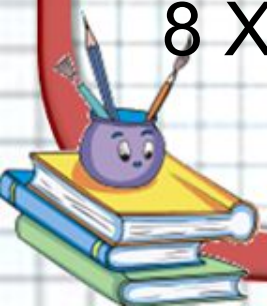

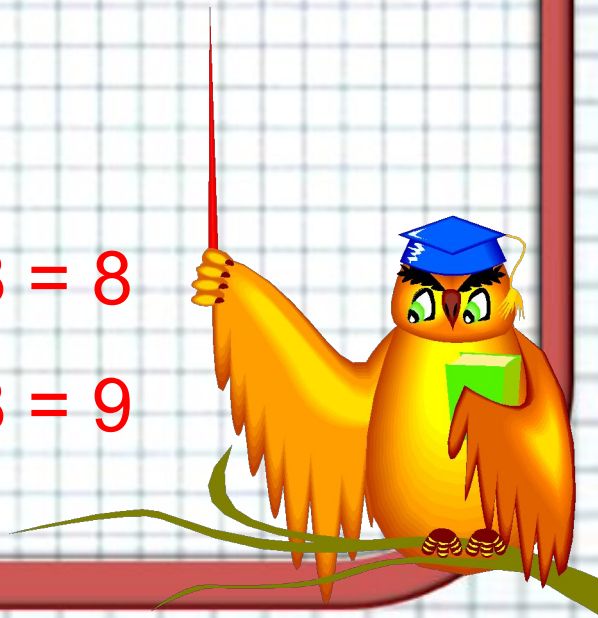

Не ошибись!

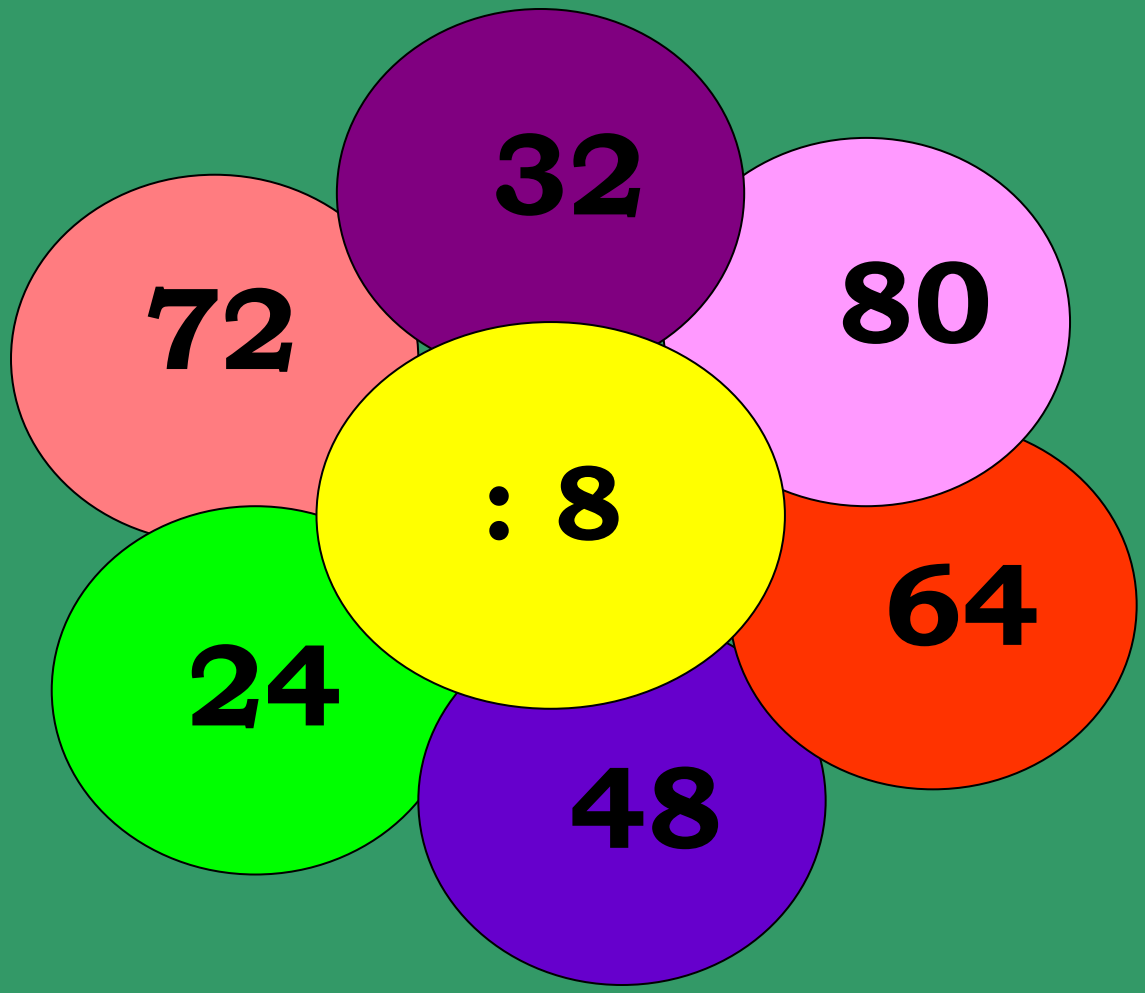

Решим задачу

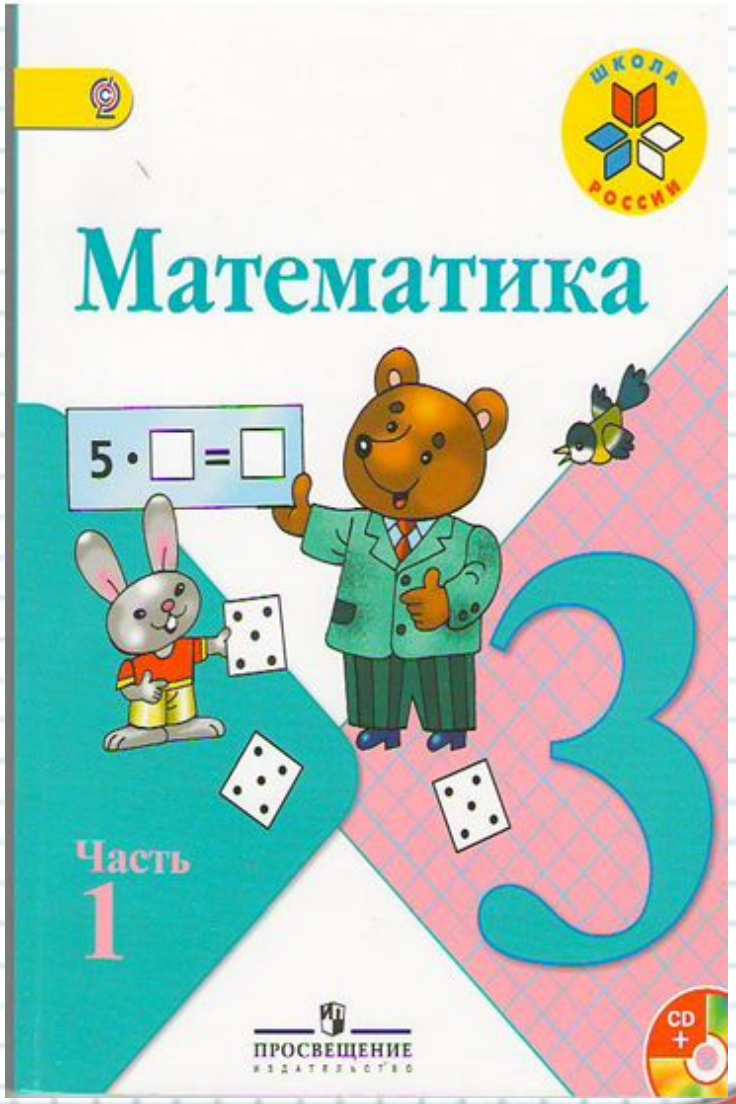

- С.62., № 3

Решим задачу

Число рыб в 1 аквариуме	Количество аквариумов	Число рыб во всех аквариумах
?1 одинаковое	6ак.	54р.
	?	27р.

Работа в парах

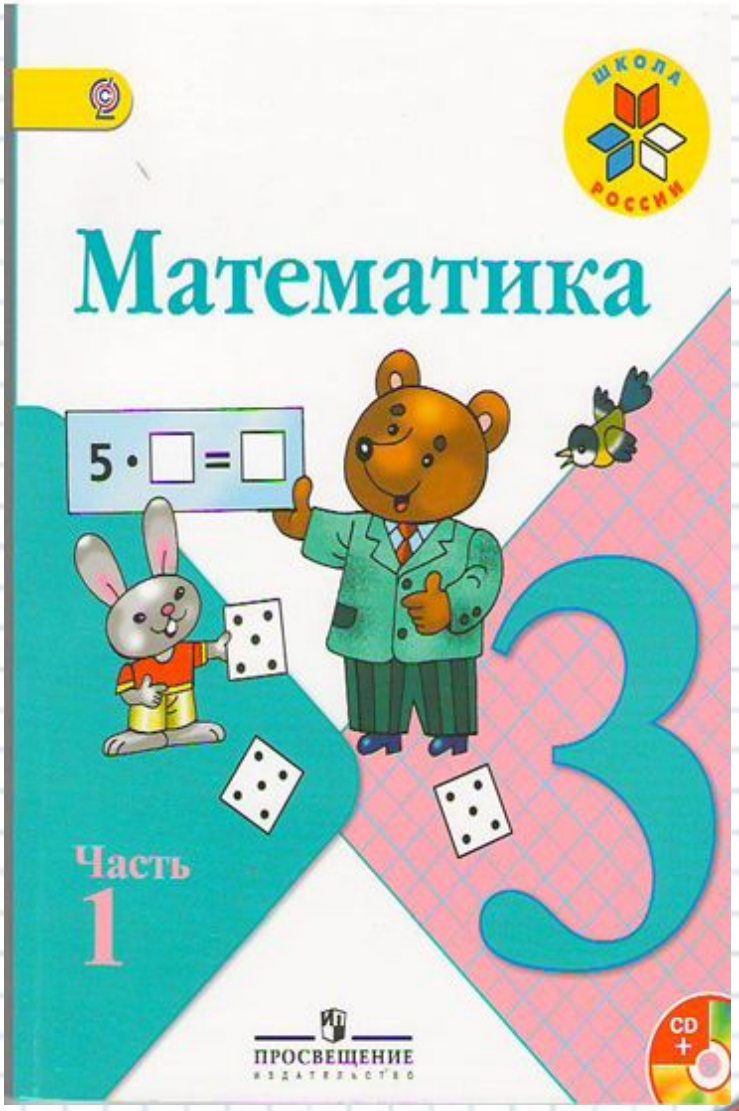

- С.62, №5.
- Квадрат, с какой стороной будет иметь такую площадь?

Решим задачу

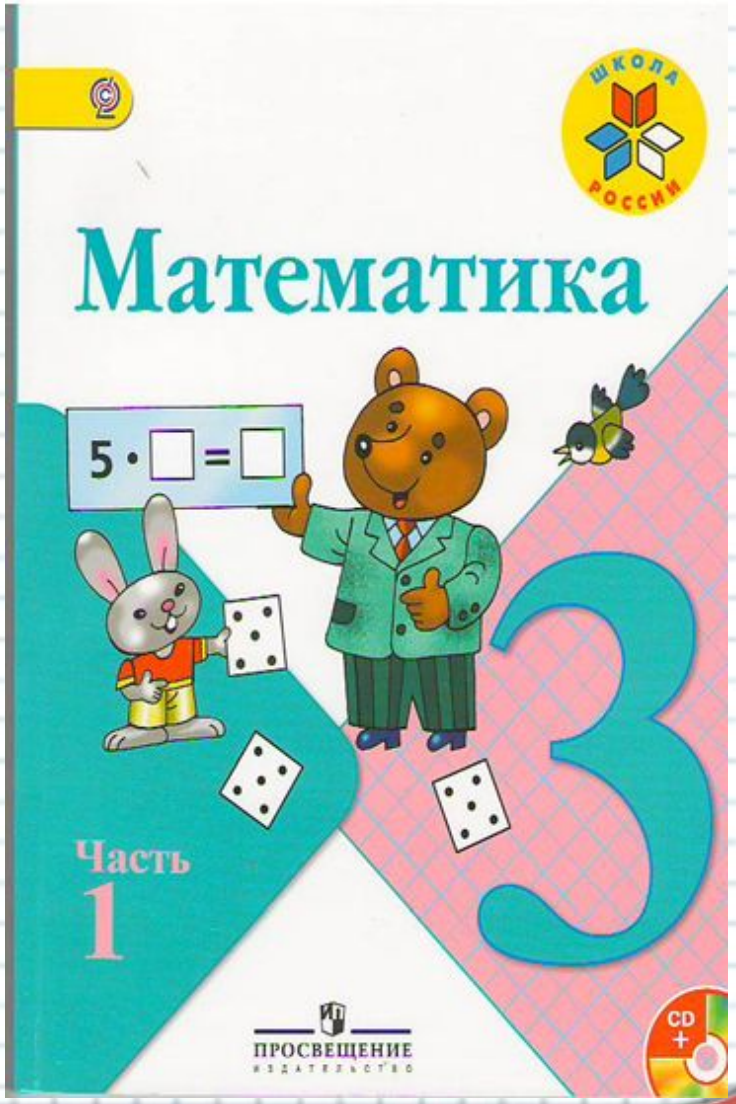

- С.62., № 7

Рефлексия

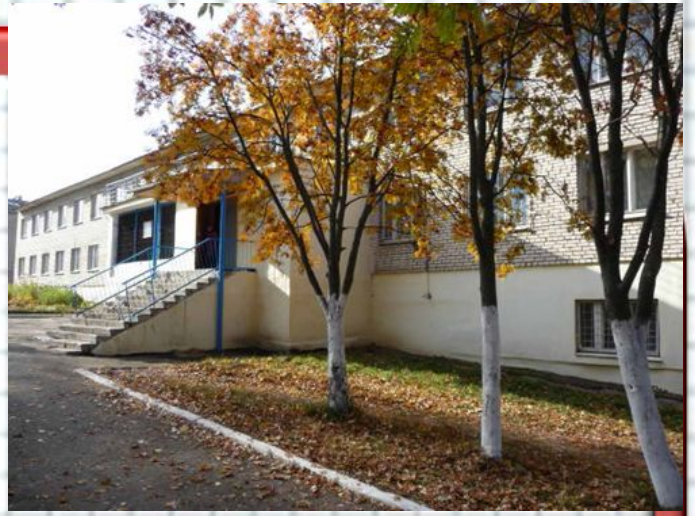

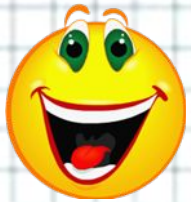

Я уже узнаю таблицу умножения и могу решать задачи изученных видов.

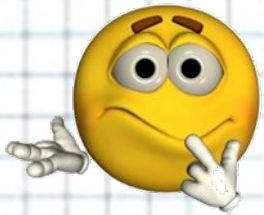

Я знаю таблицу умножения, но затрудняюсь в решении задач.

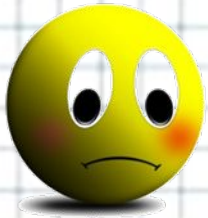

Я ничего не понял, о чём шла речь на уроке.

Домашнее задание

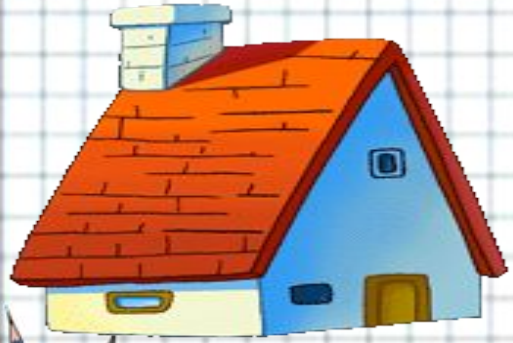

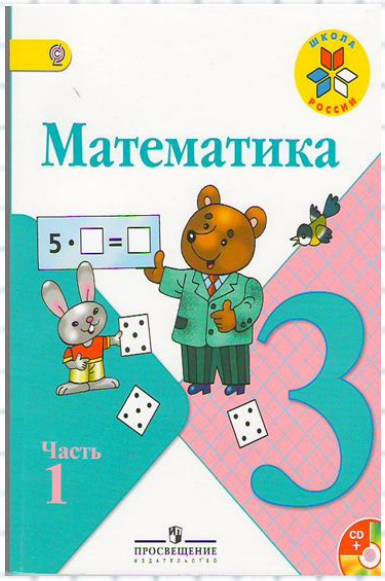

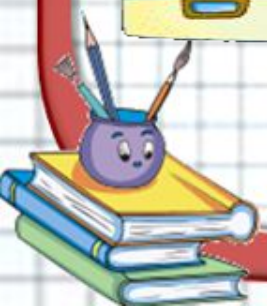

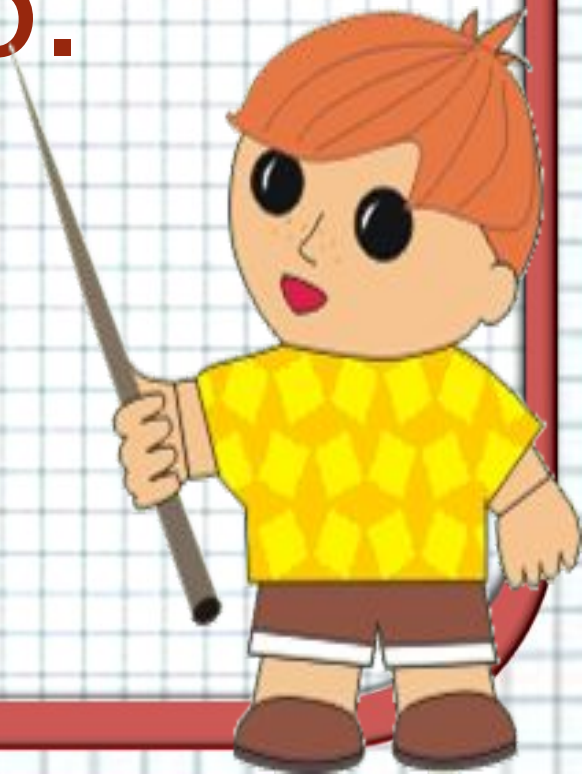

С. 62, №4(1), 6.

Всего самого хорошего!

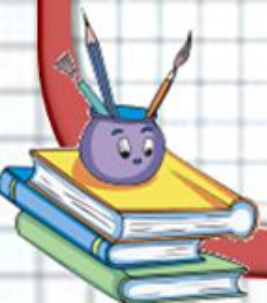

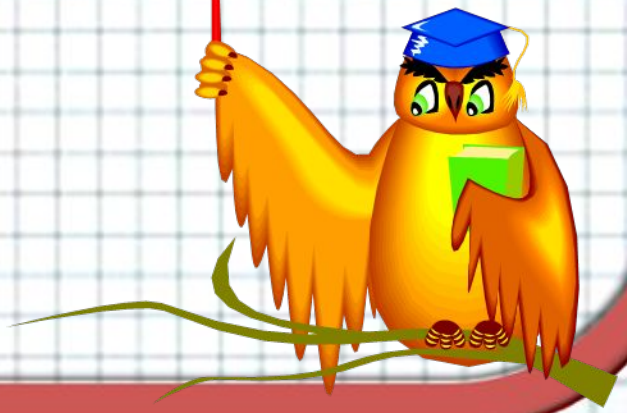