Презентация 2. Ребусы

Разгадайте ребусы и напишите о значении каждого элемента для леса

1.

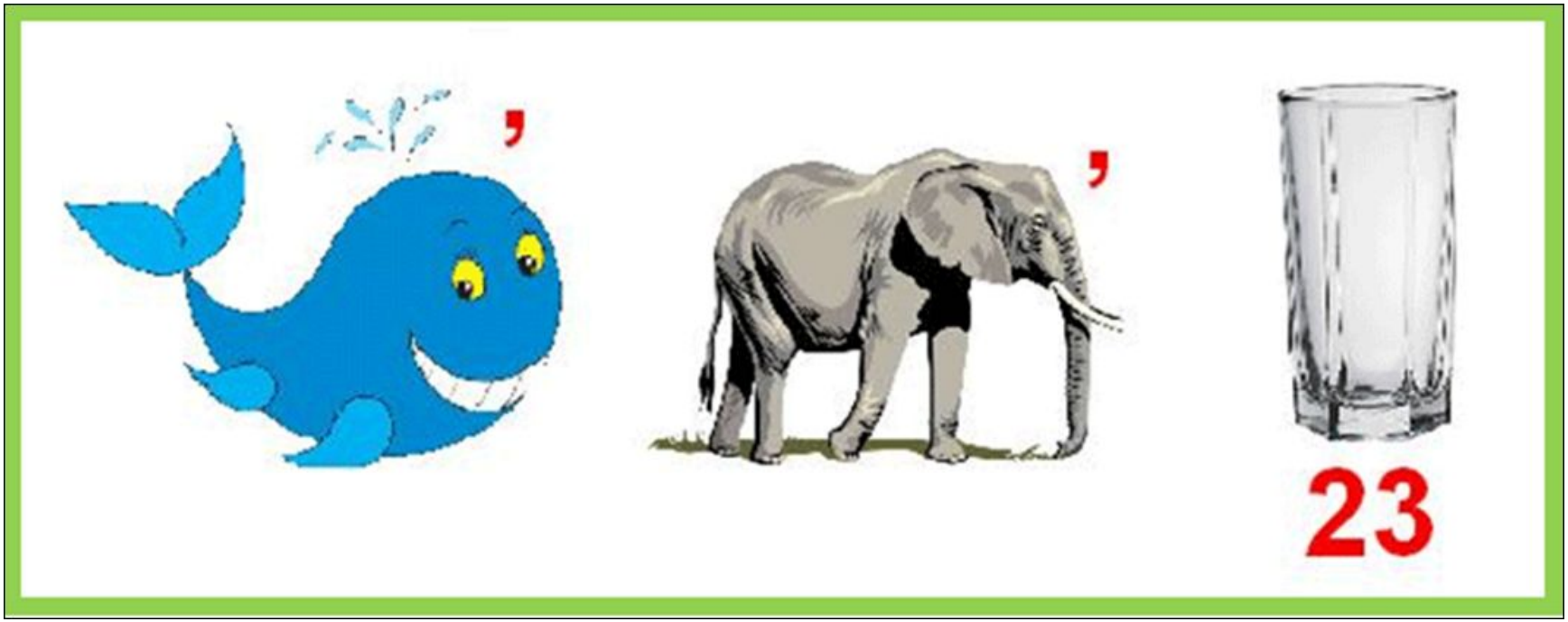

2

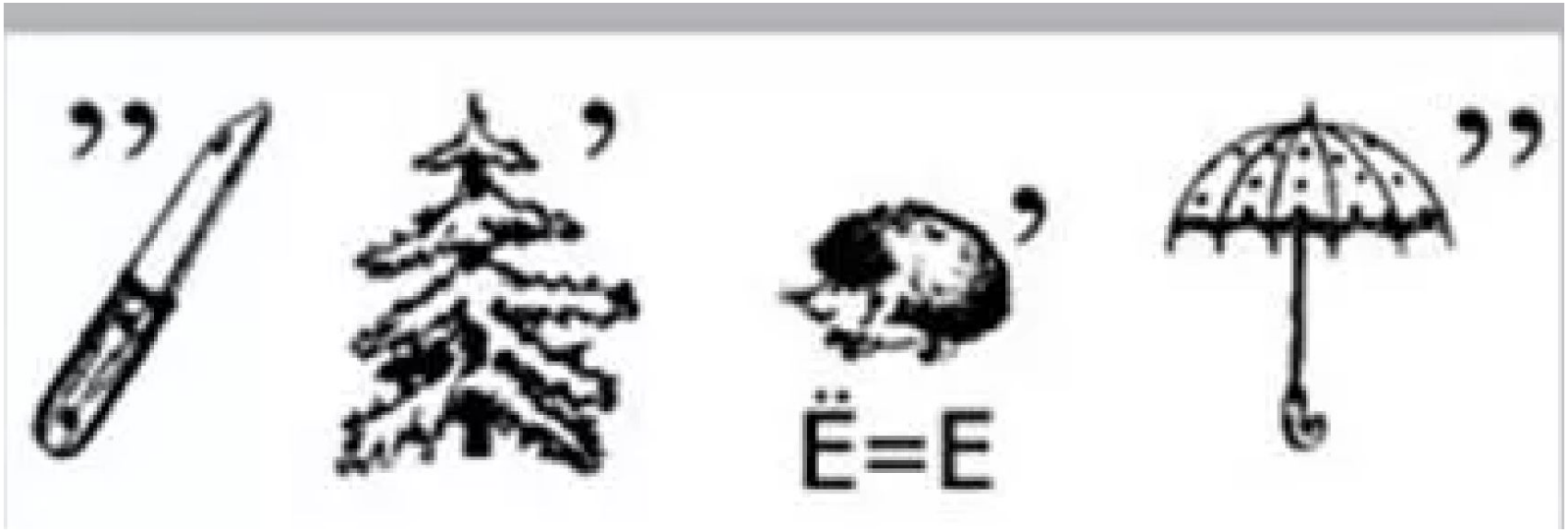

3

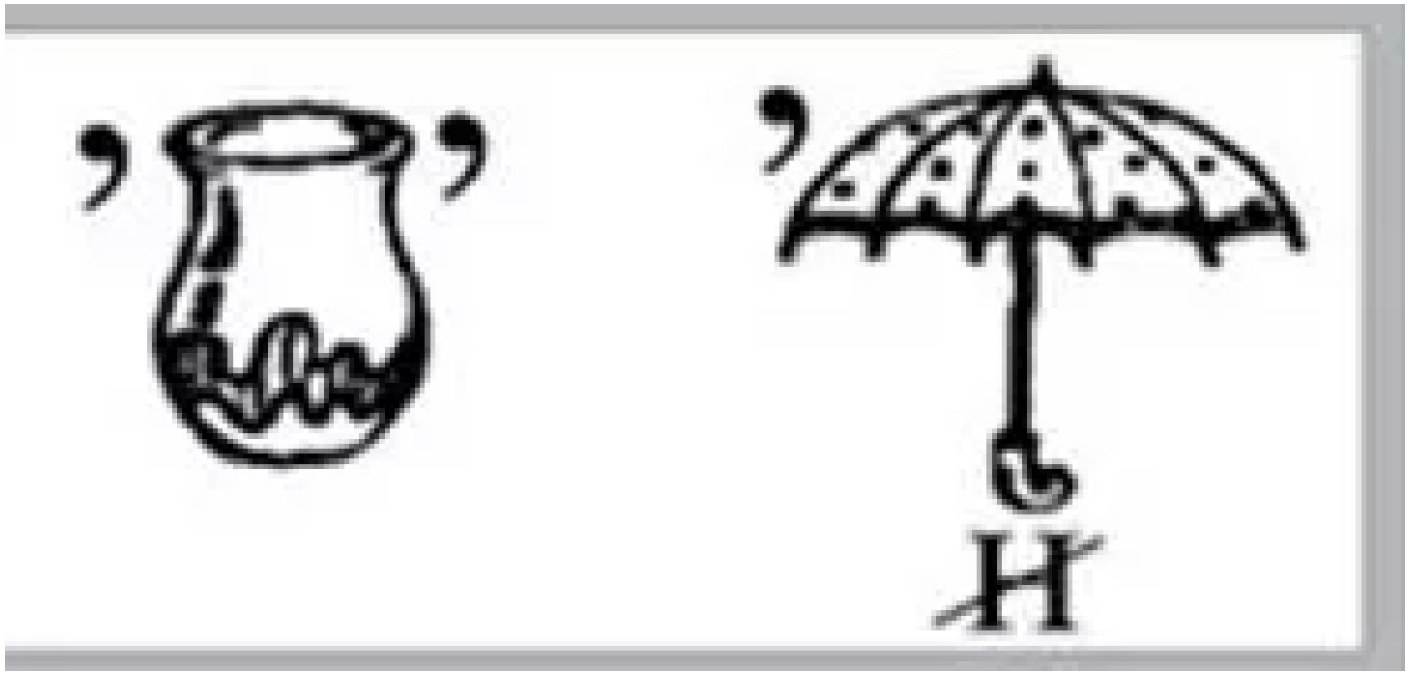

4

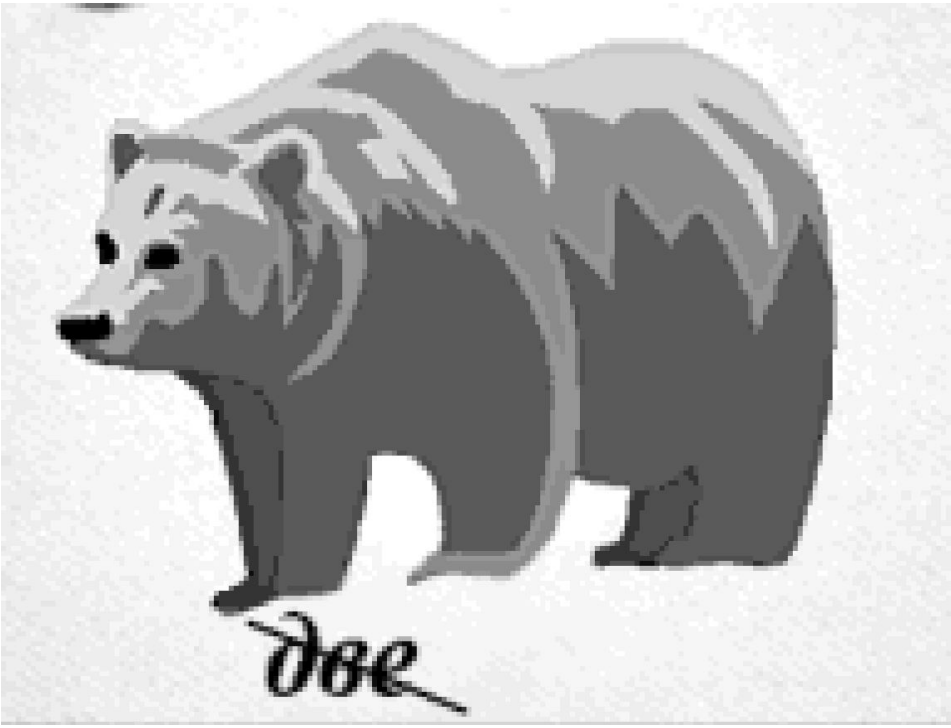

5

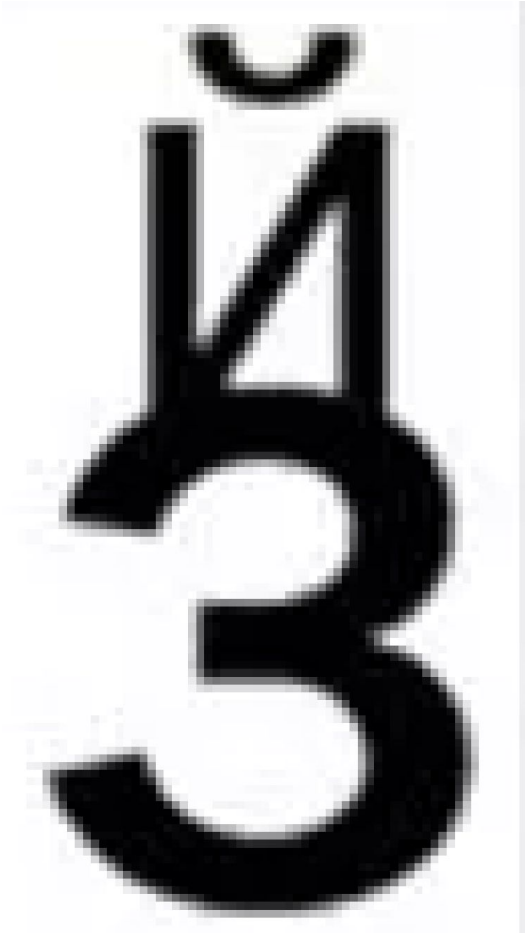

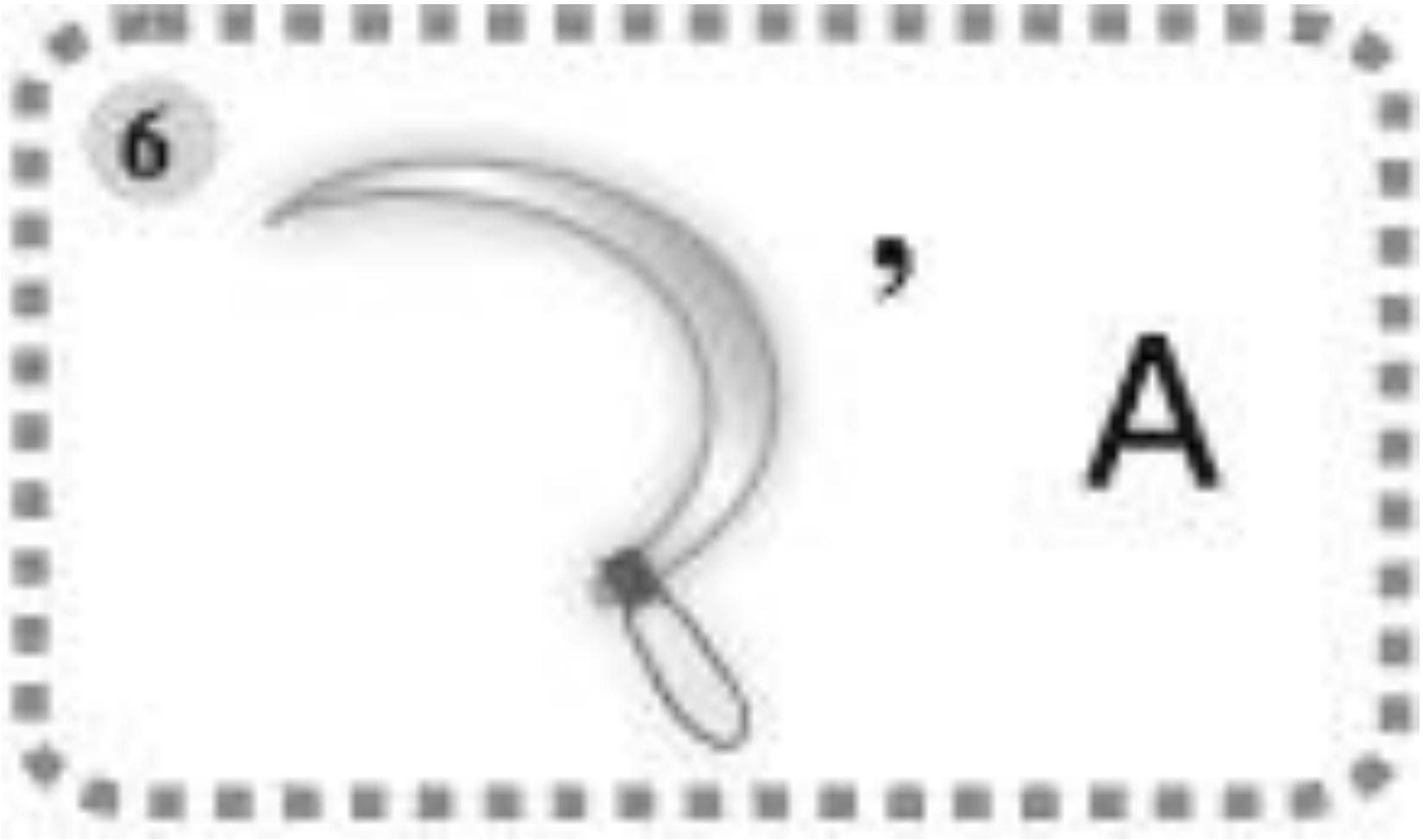
6
A

7

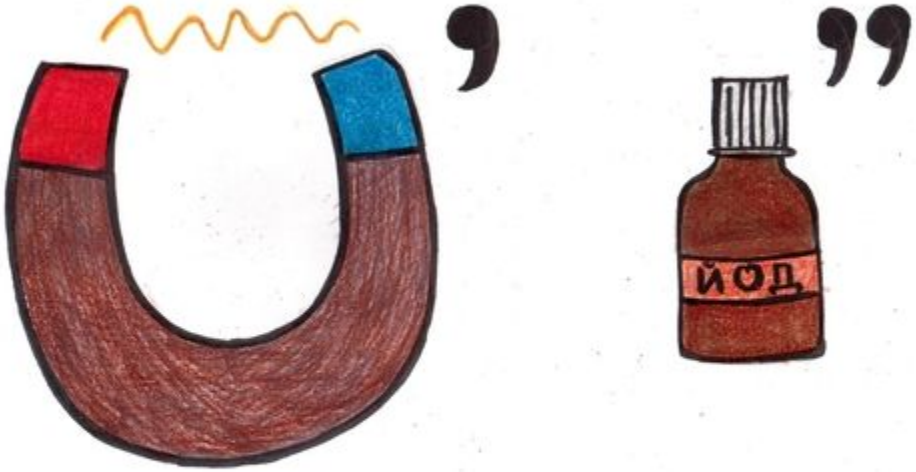

8

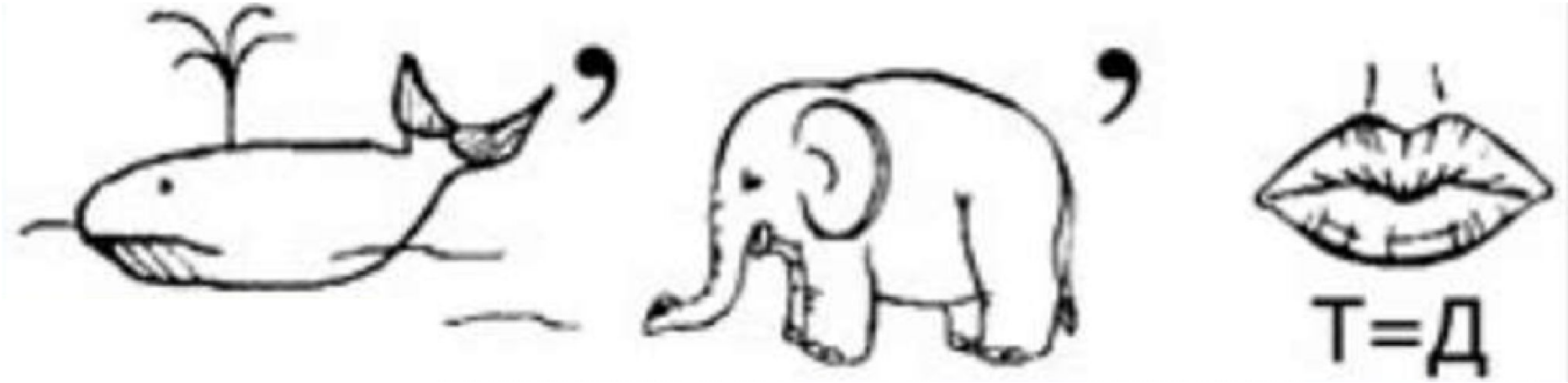

9

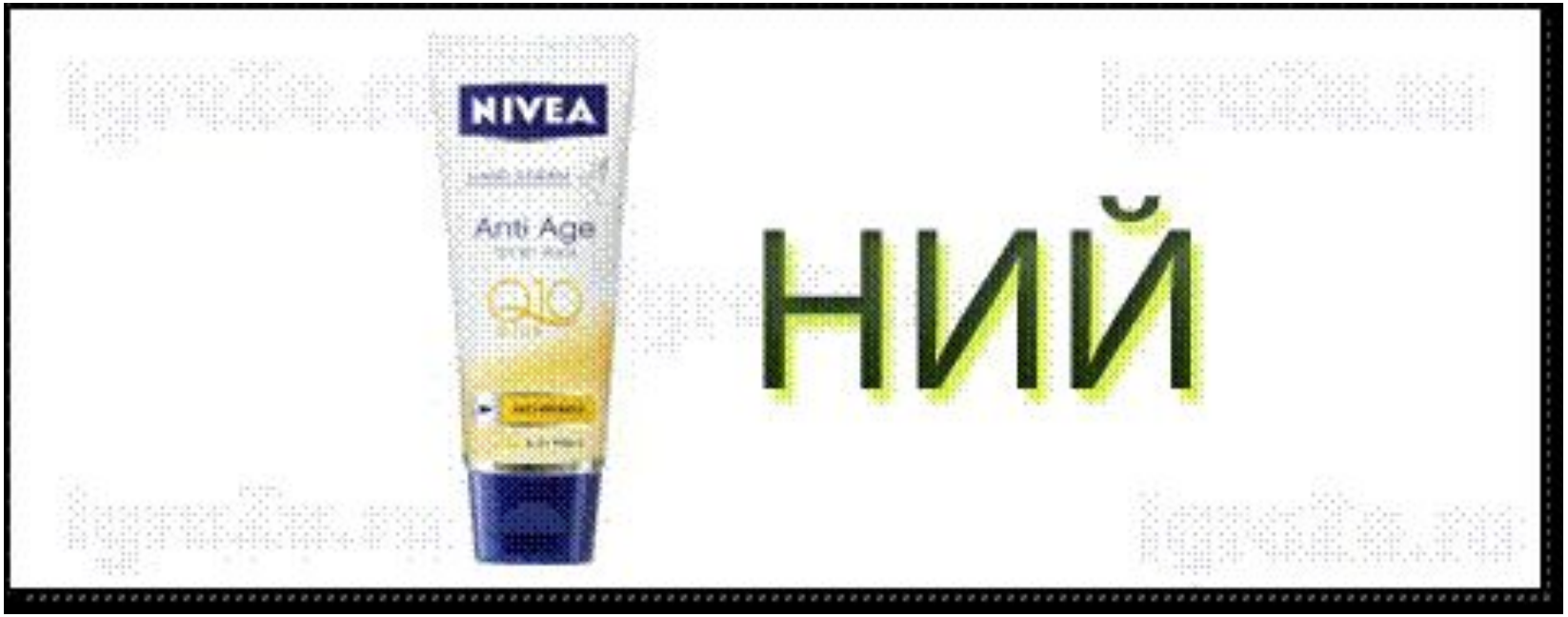

10

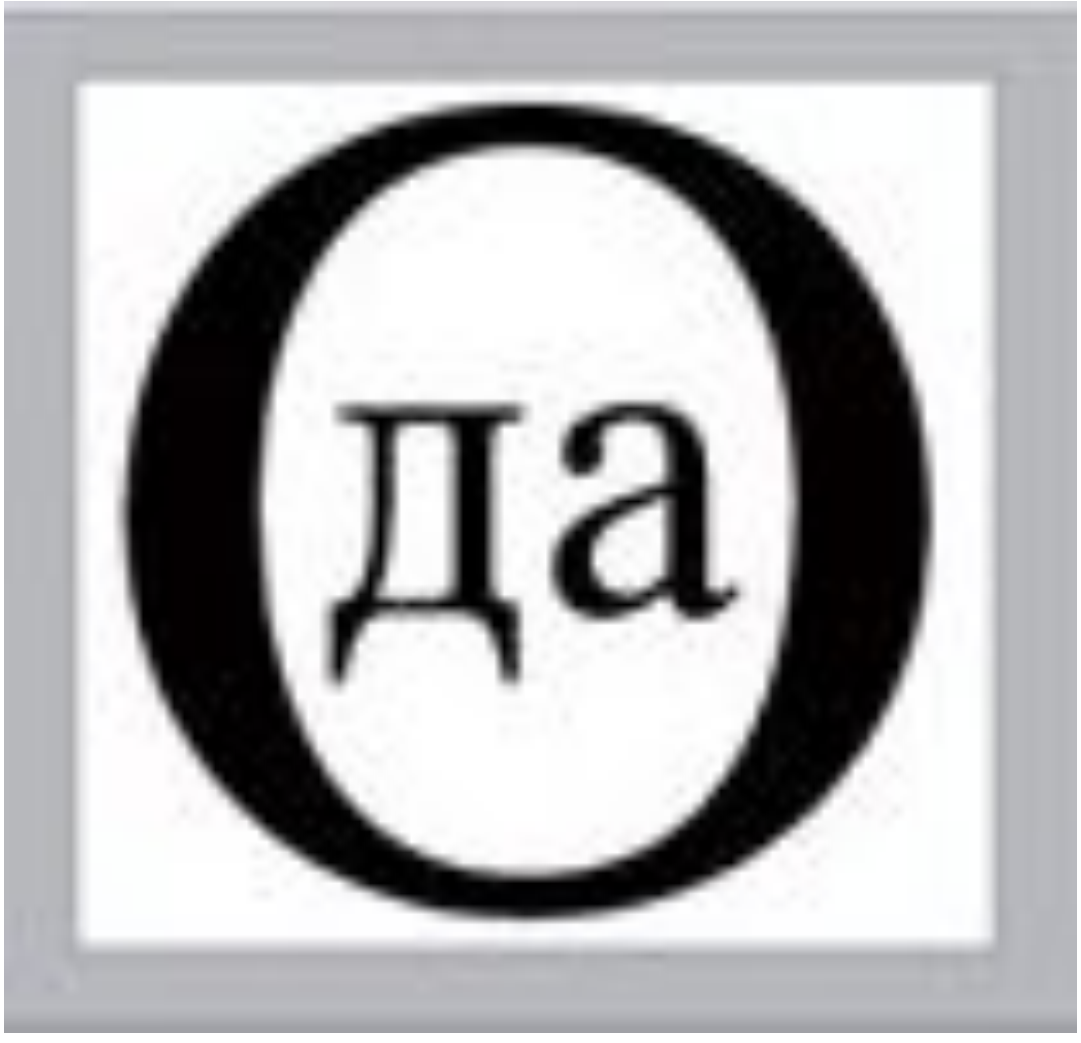