# Решение неравенств второй степени с одной переменной

# Разминка

- 1) Какое неравенство называют неравенством второй степени с одной переменной? (приведите примеры).

- 2) Что нам необходимо учитывать при схематическом изображении графика квадратичной функции?

# Журнал «Квант»

- Какие различные способы решения неравенств второй степени с одной переменной вы знаете?

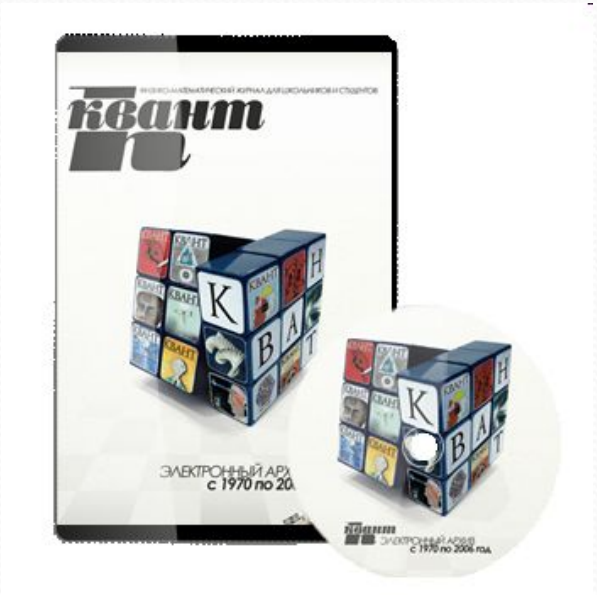

- $-x^2 + 4x + 12 > 0$

# Газета «Семья»
# Найдите ошибки!

| Задание | Комментарии |
|---|---|
| 1. $(x-15)(x+1)<0$ 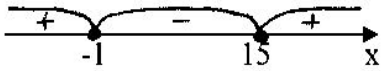  Ответ: [-1;15]. | x=-1 и x=15 не входят в множество решений данного неравенства, на координатной прямой изображаются открытыми точками. Верный ответ: (-1;15). |
| 2. $(x+6)(x+2)(x-4)>0$ 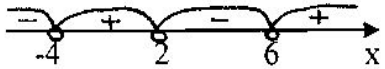  Ответ: (-4;2)U(6;+∞). | Неверно определены нули функции. Нулями данной функции будут x=-6, x=-2 и x=4. Верный ответ: (-6;-2)U(4;+ ∞). |
| 3. $(x+5)/(x-7)\geq 0$ 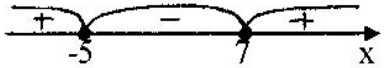  Ответ: (-∞;-5]U[7;+ ∞). | x=7 не входит в область определения функции. Верный ответ: (-∞;-5]U(7;+ ∞). |
| 4. $(x-1)^2/(x-3)(x-4)<0$ 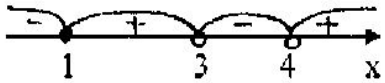  Ответ: (-∞;1]U(3;4). | Допущена ошибка при определении знаков на промежутках. Верный ответ: (3;4). |

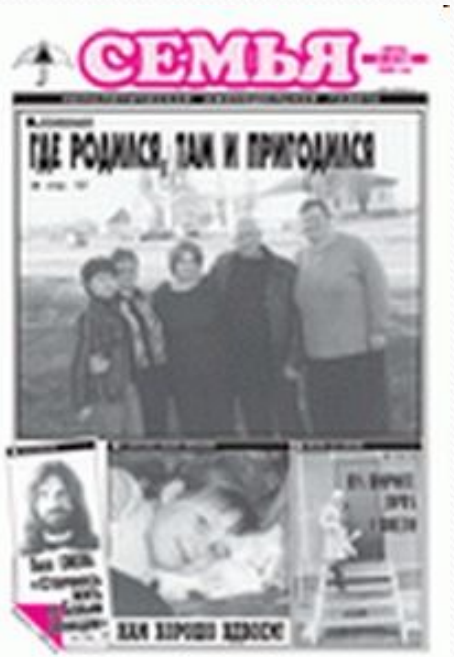

# Журнал «Человек и закон»

- записали это число в виде степени и зашифровали ее показатель. Экспертам удалось узнать основание степени. Это число 10

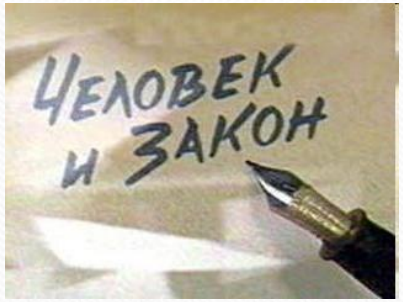

- неравенство $(x + 1)(x - 4) < 0$
- показатель равен сумме всех целых решений этого неравенства.

- $10^6$=1000000 руб

# Перерыв

- Мы все вместе улыбнемся,
- Подмигнем слегка друг другу,
- Вправо, влево повернемся ( повороты влево- вправо)
- И кивнем затем по кругу. (наклоны влево-вправо)
- Все идеи победили,
- Вверх взметнулись наши руки. ( поднимают руки вверх-вниз)
- Груз забот с себя стряхнули( встряхнули кистями рук)
- И продолжим путь науки.

# Газета «Школьные будни»

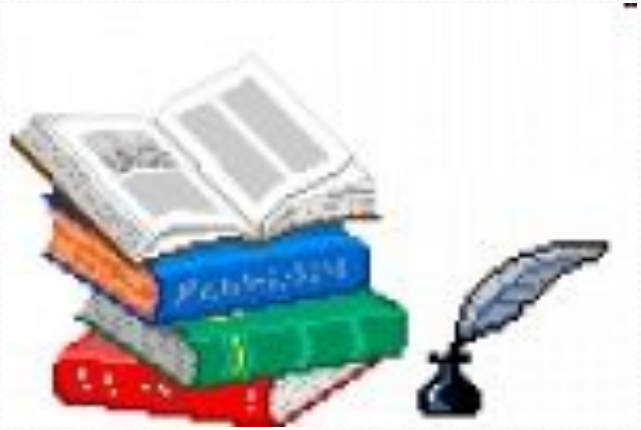

- дата проведения новогоднего бала совпадает с наибольшим целым значением, входящего в область определения функции

$$y=\sqrt{(x-3)^2\,(784-x^2)}$$

28 декабря

# Газета «Досуг»

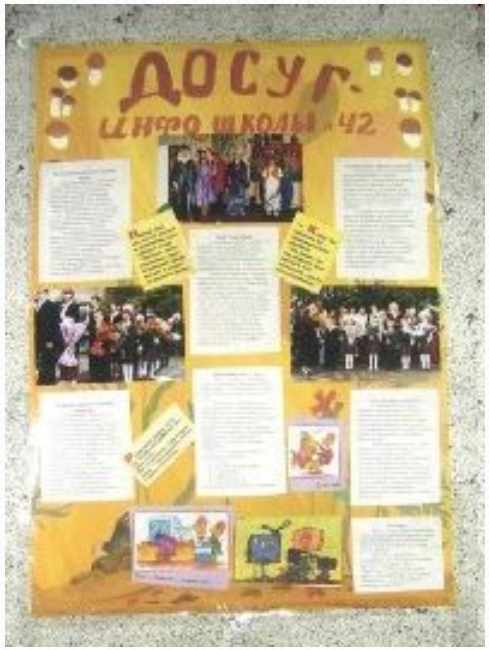

- Читатель считает, что множеством решения неравенства $x^4-5x^2+4<0$ являются промежутки $(-2;-1) \cup (1;2)$.

- Как вы думаете, можно ли опубликовать его письмо?

# Журнал «Наука и техника»

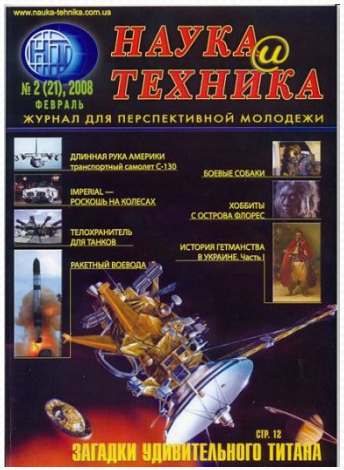

- Температура T (°C) на Луне резко меняется в зависимости от угла x

(в градусах), под которым Солнце видно над горизонтом:

- $T = 110 - 0{,}1\,(80 - x)^2$.
- При каких углах роль плиты действительно может выполнять ближайшая скала? Найдите, например, когда $T > 100$.

# Задание на дом.

- №195, 196

***Благодарю всех за работу и желаю творческих успехов!***