Подготовка к СОР
География
I I четверть

Задания СОР

1. Приборы темы «Погода»
2. Климатические пояса
3. Синоптическая карта

Флюгер

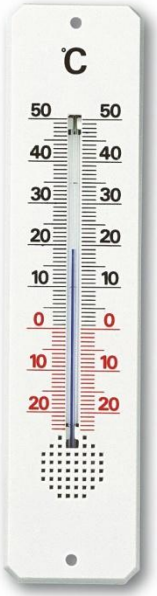
°C

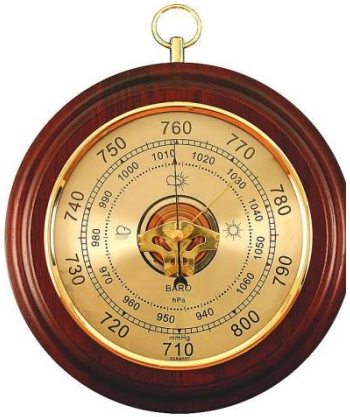

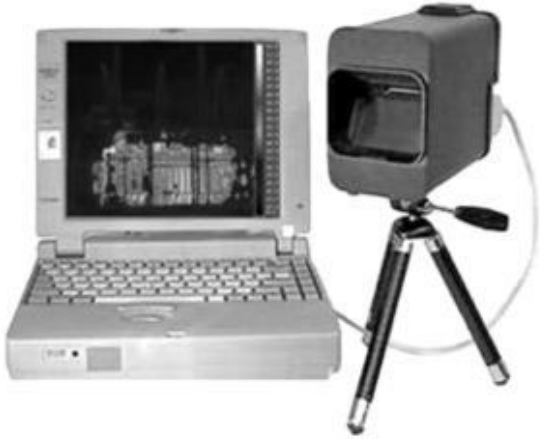

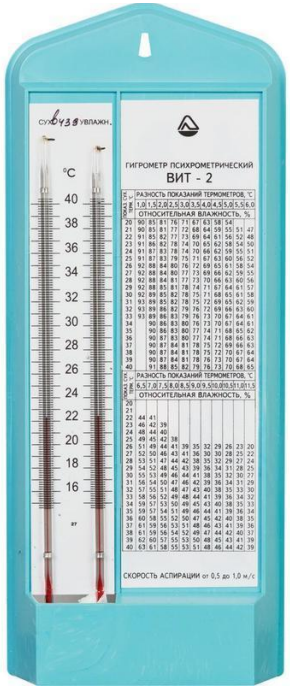

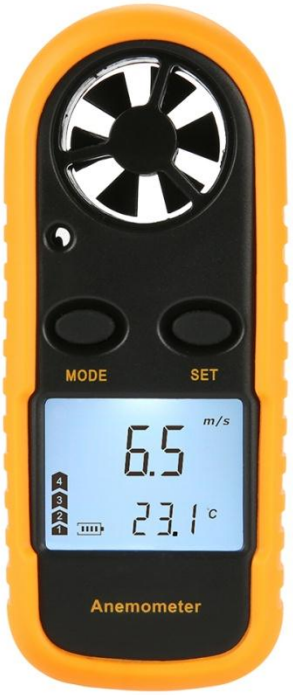

ГИГРОМЕТР ПСИХРОМЕТРИЧЕСКИЙ
ВИТ - 2

MODE
SET
6.5
m/s
23.1

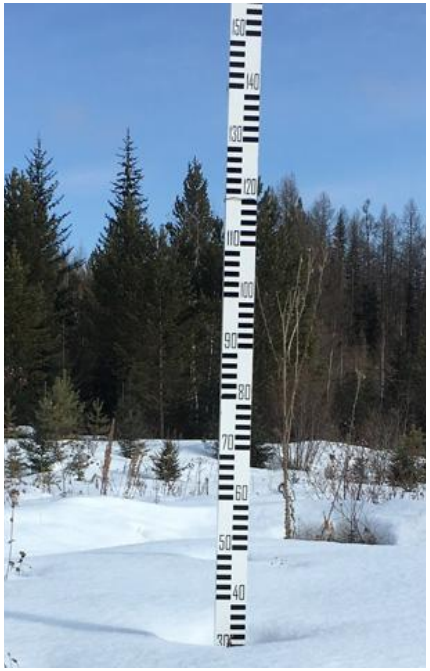

Anemometer

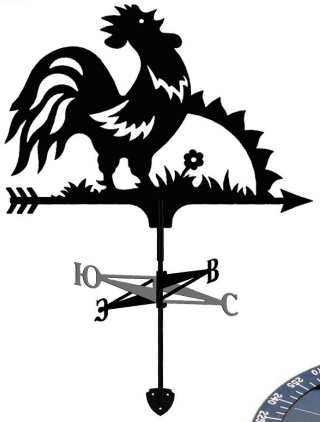
Ю
В
З
С

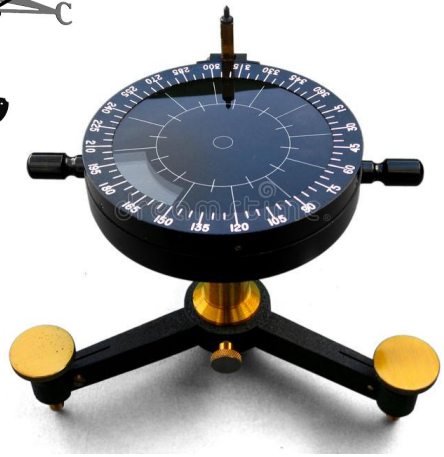

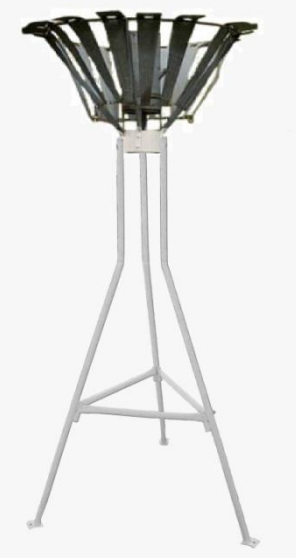

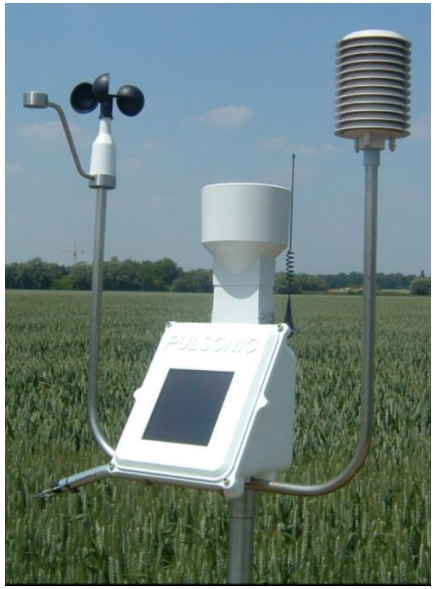
PULSONIC

Назовите основные климатические пояса Земли

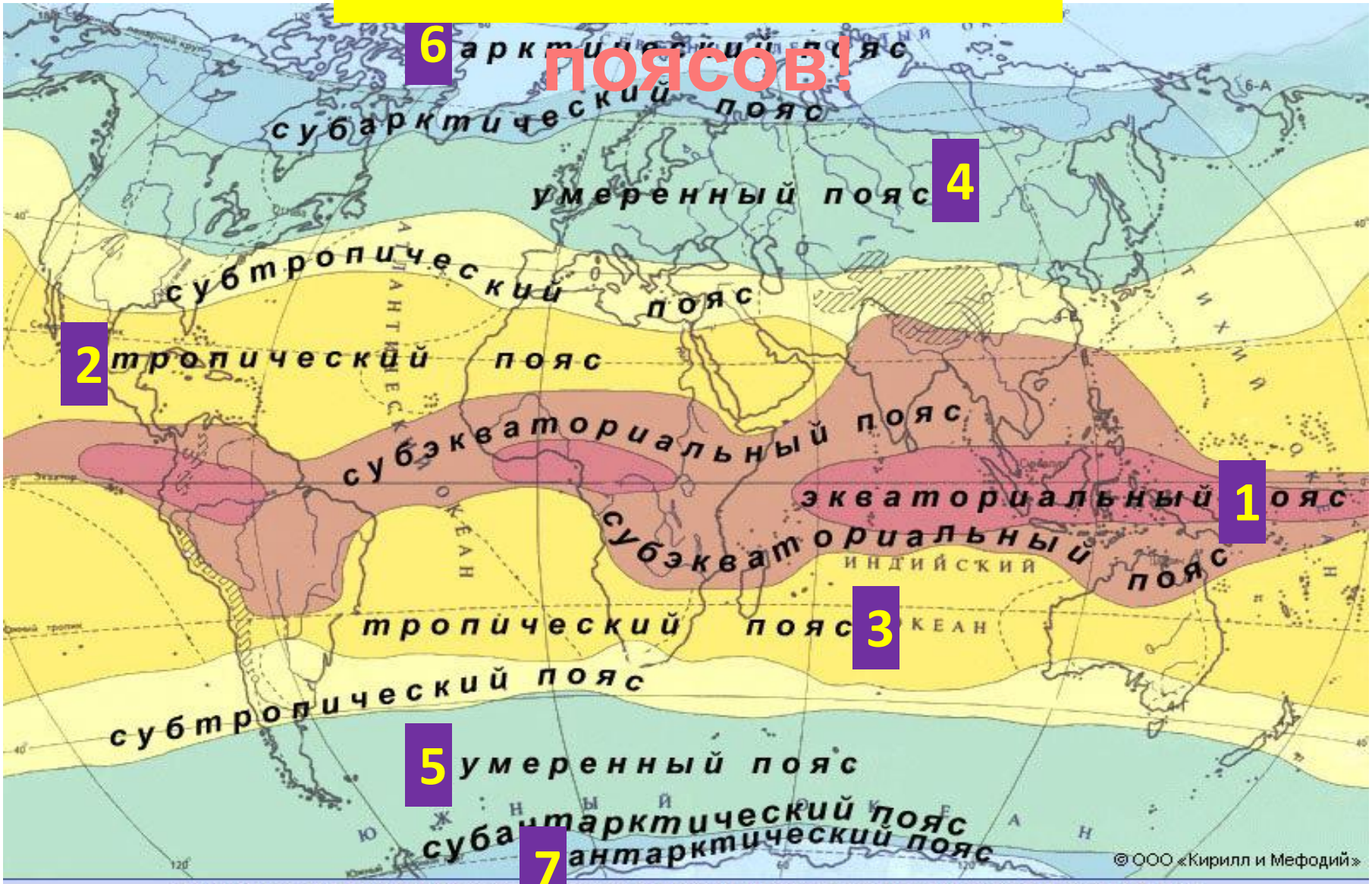

7 основных поясов!

Физико-географические пояса расположены симметрично по отношению к экватору. Карта.

Назовите переходные климатические пояса Земли

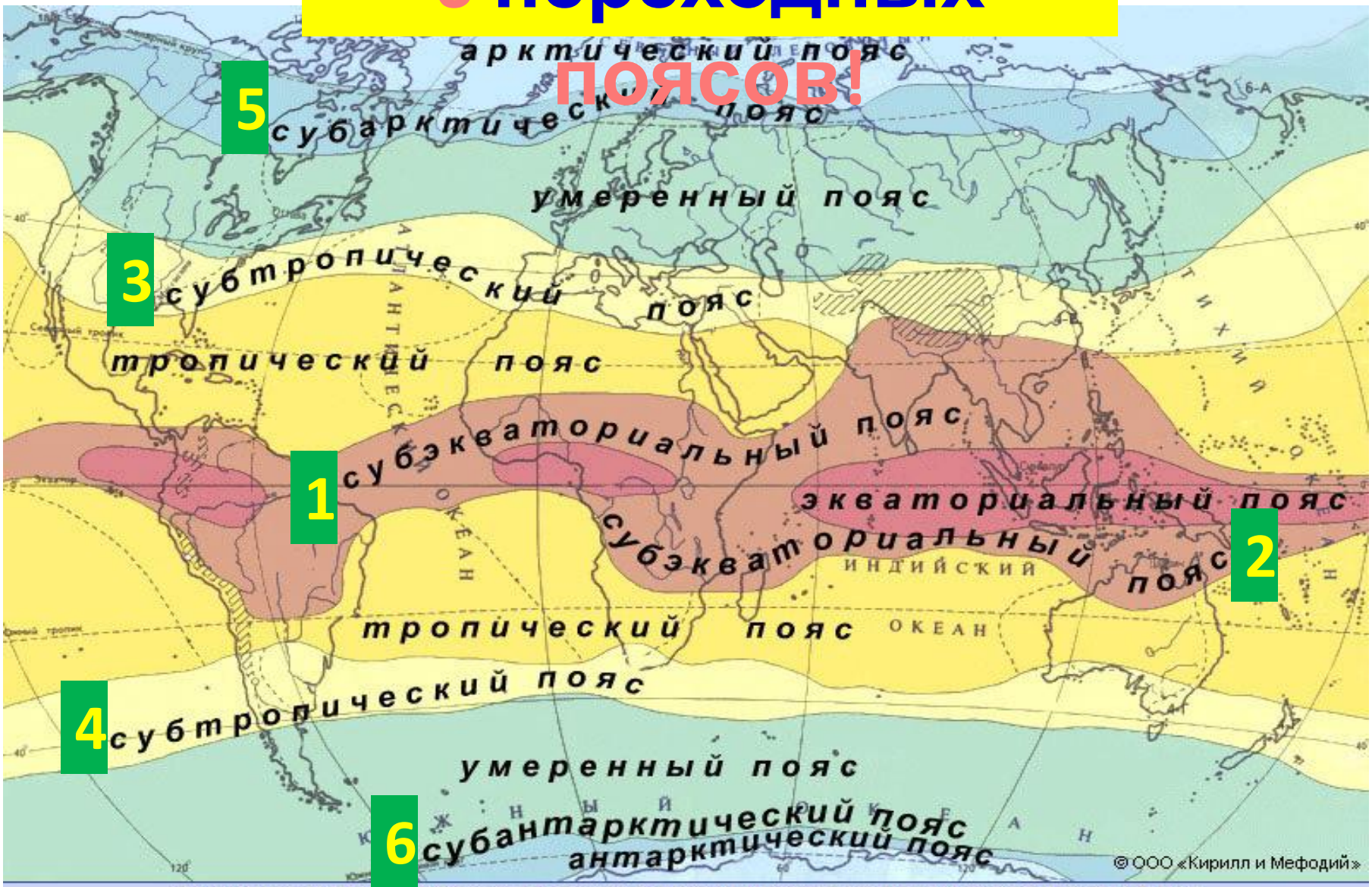

6 переходных поясов!

Физико-географические пояса расположены симметрично по отношению к экватору. Карта.

План характеристики синоптической карты:

1. Название города
2. Атмосферное давление
3. Атмосферный фронт
4. t°C днем
5. t°C ночью

Например охарактеризуем г. Магадан

1. г. Магадан

2. АД=1015 мм рт ст

3. Теплый атм. фронт

4. 0°С

5. -5°С

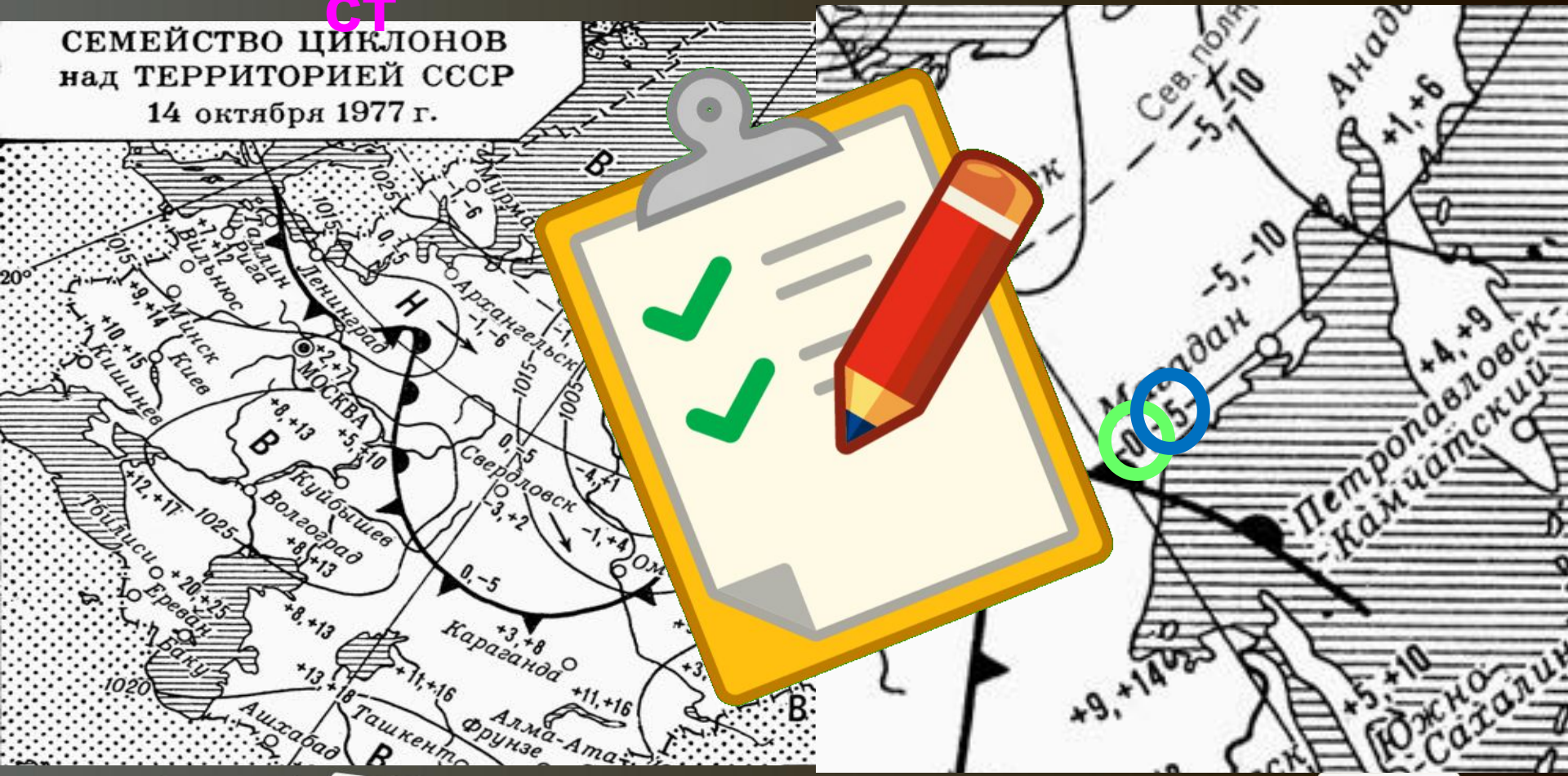