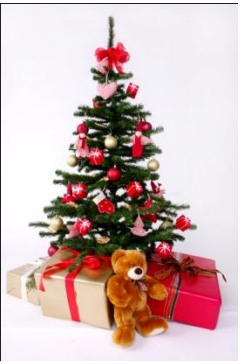
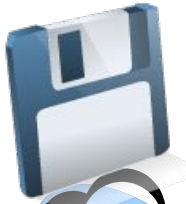
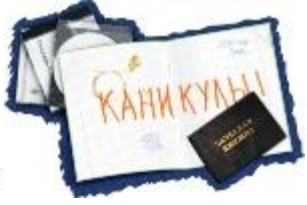

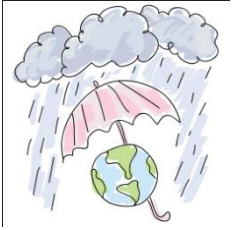
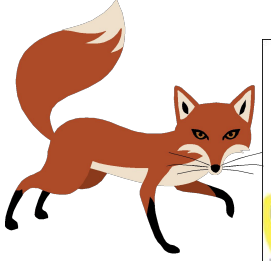
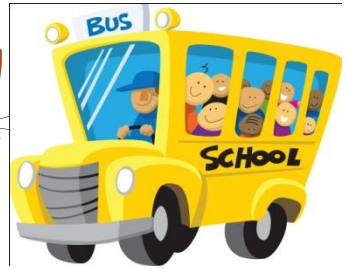

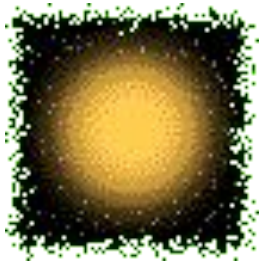
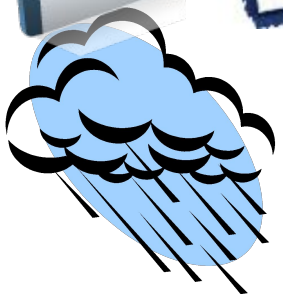
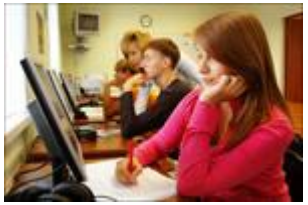

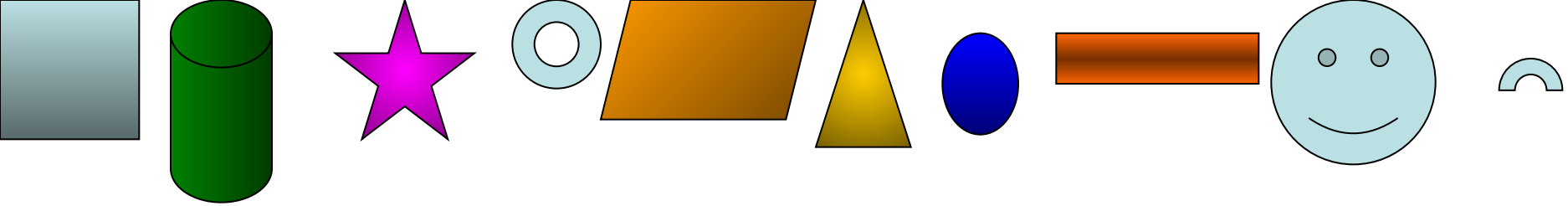

Раздели объекты по категориям, поместив их в соответствующие клетки таблицы

Предмет	Явление	Процесс

Раздели объекты по свойствам «имеет углы», «не имеет углов», поместив в соответствующие клетки таблицы

Имеет углы	**Не имеет углов**

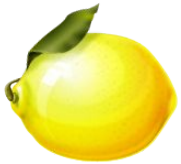

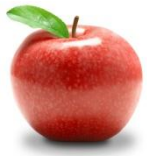

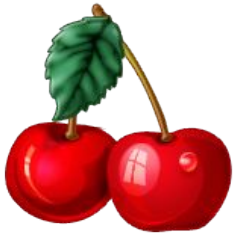

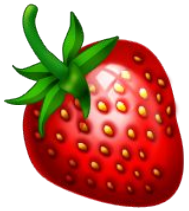

Запиши название свойства:

Раздели объекты по категориям, поместив их в соответствующие клетки таблицы

Кислый	Сладкий

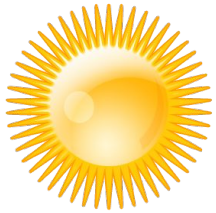

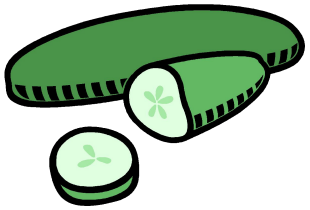

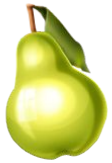

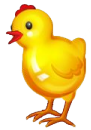

Запиши название свойства:

Раздели объекты по категориям, поместив их в соответствующие клетки таблицы

Желтый	Зеленый

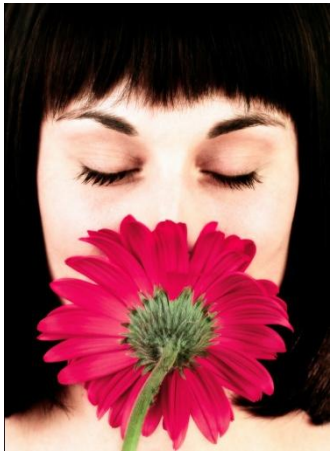

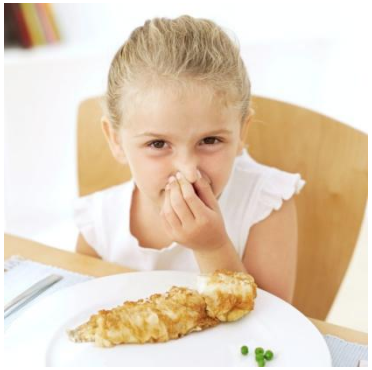

Запиши название свойства:

Назовите название свойства, характеризующего эти изображения:

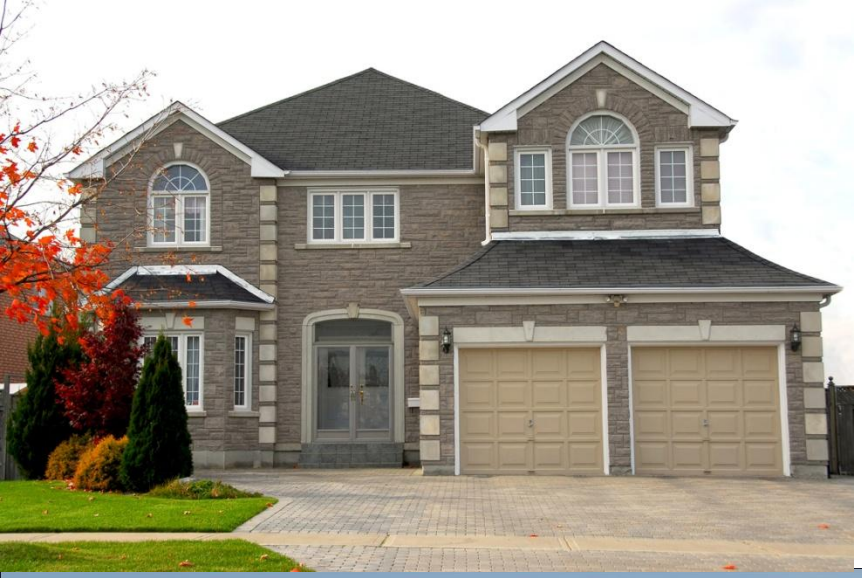

Дом из кирпича

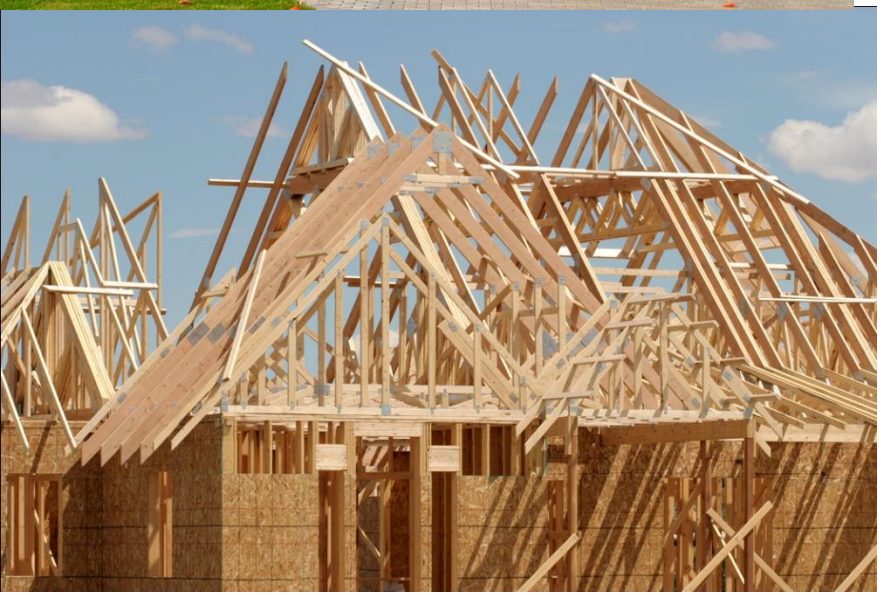

Дом из дерева

Назовите название свойства

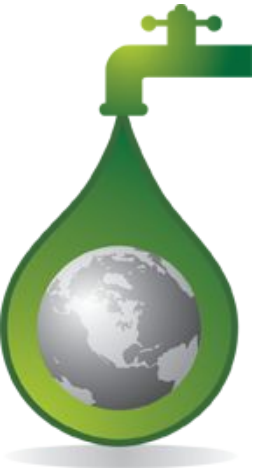

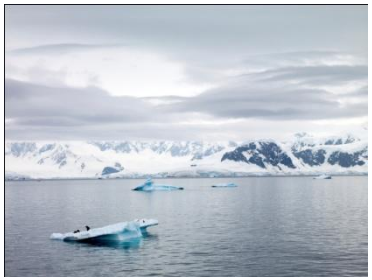

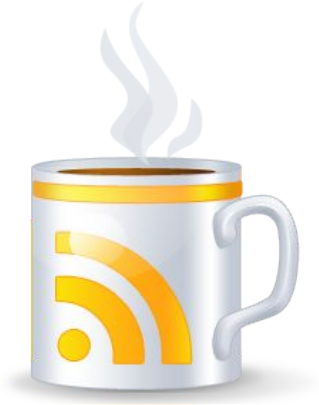

Перед Вами рисунки воды

Назовите название свойства:

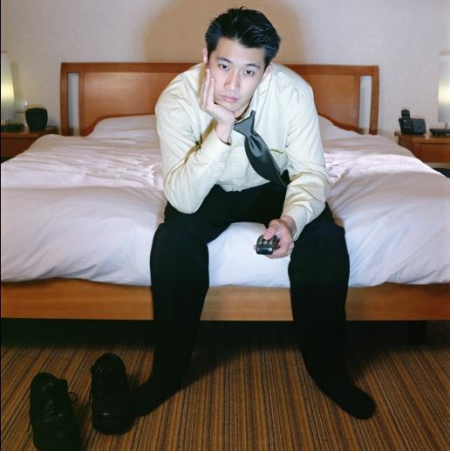

для чего предназначена кровать

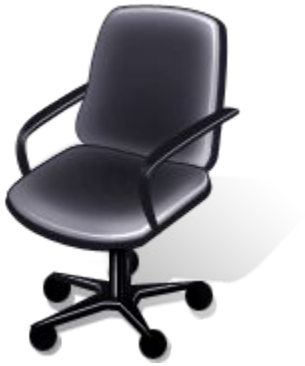

для чего предназначено кресло

Назовите название свойства: