Площадь параллелограмма

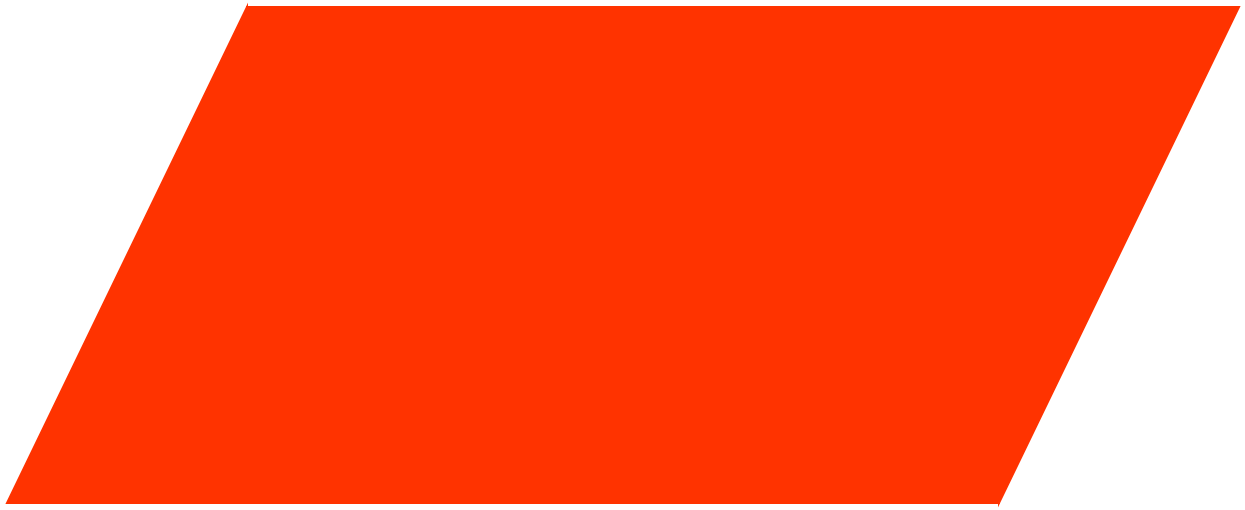

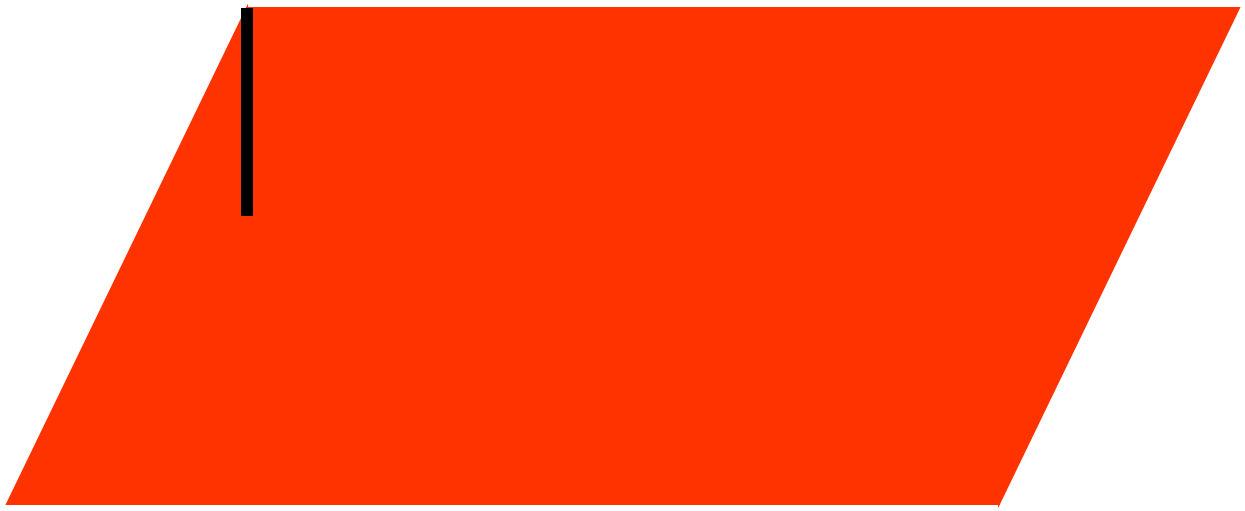

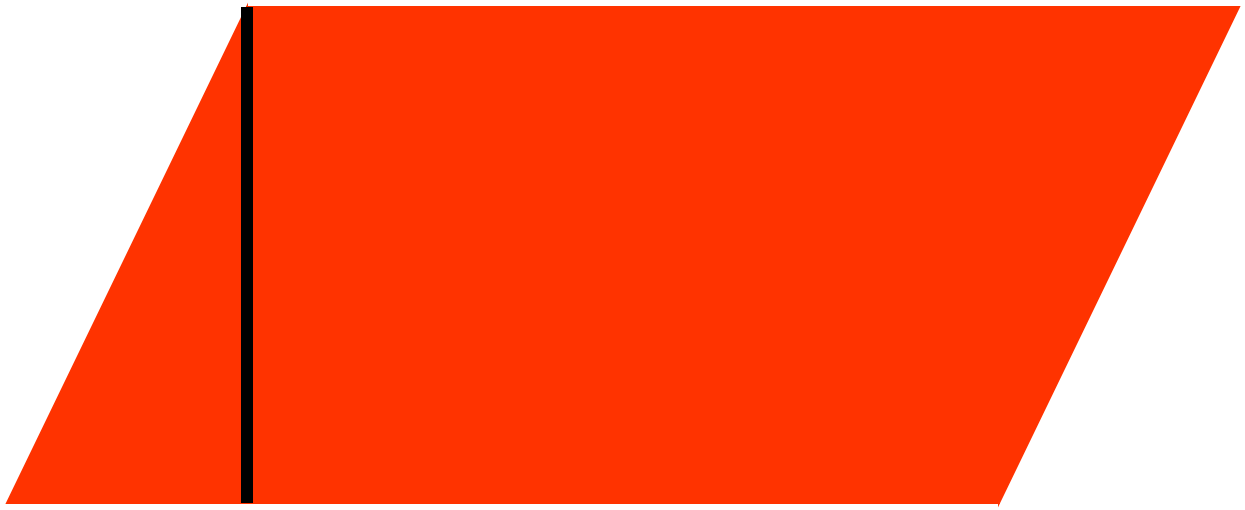

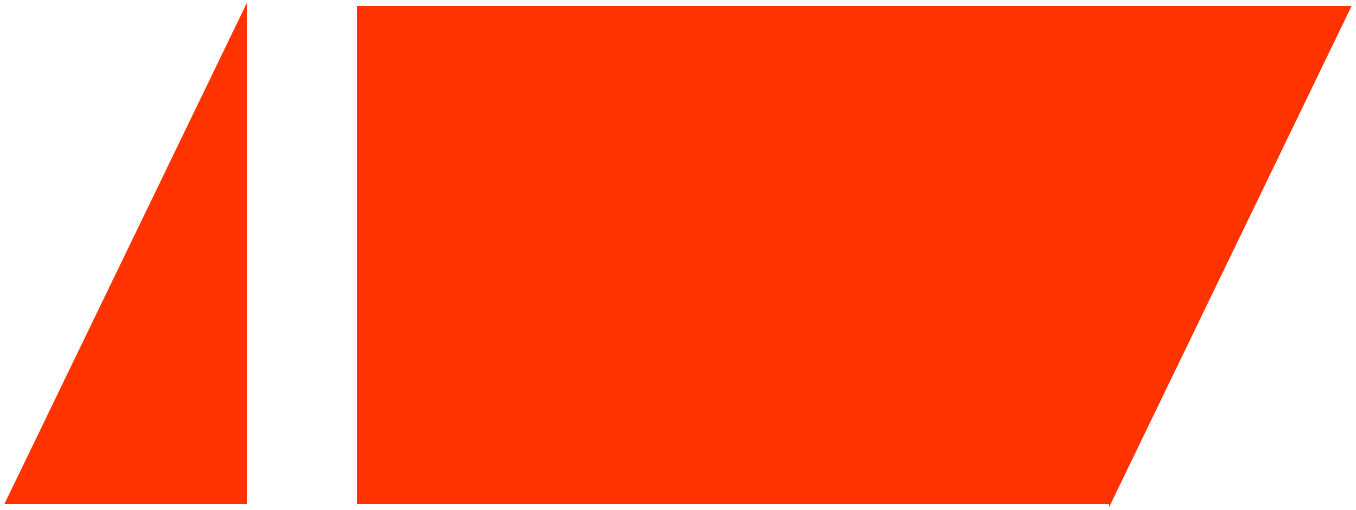

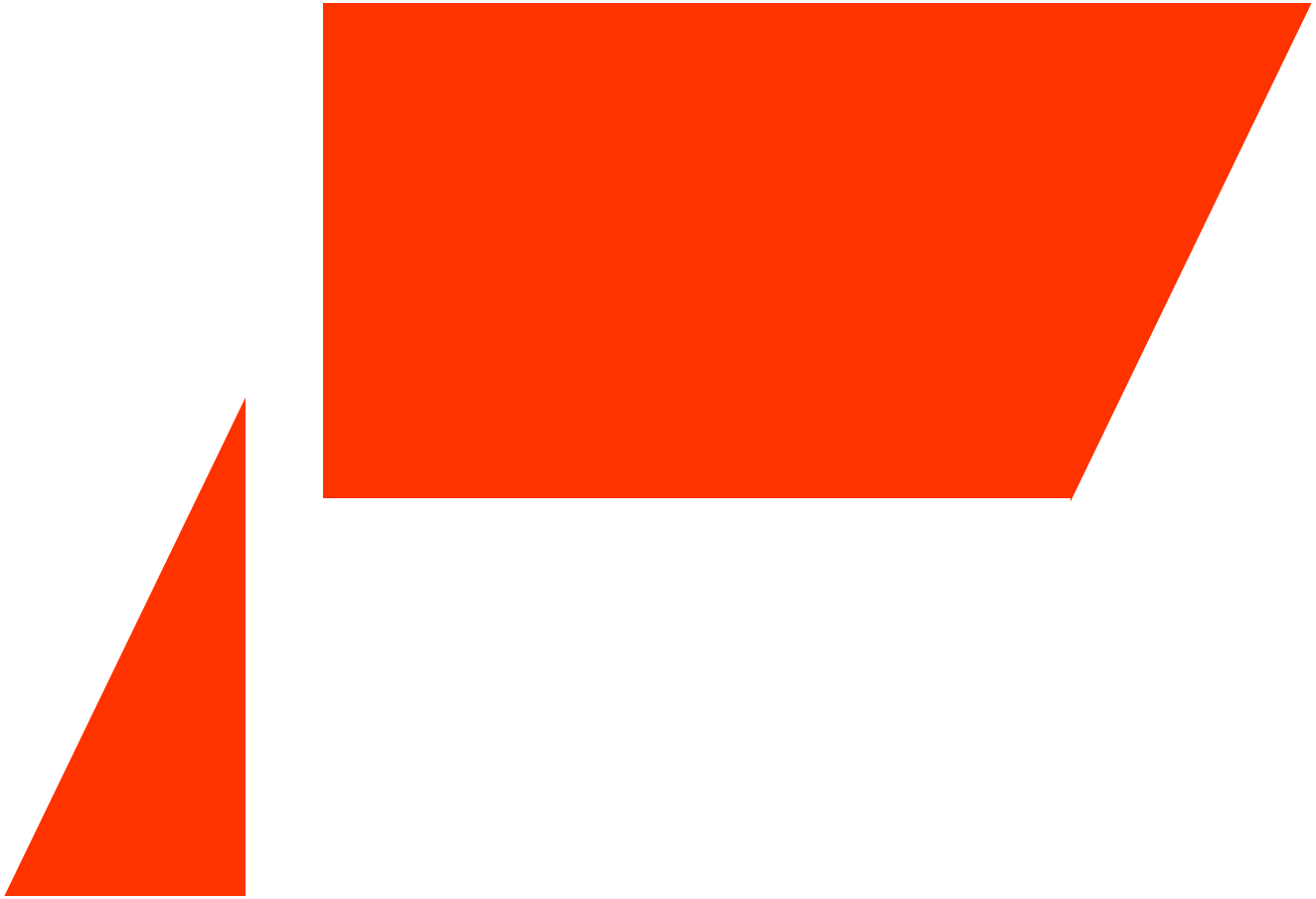

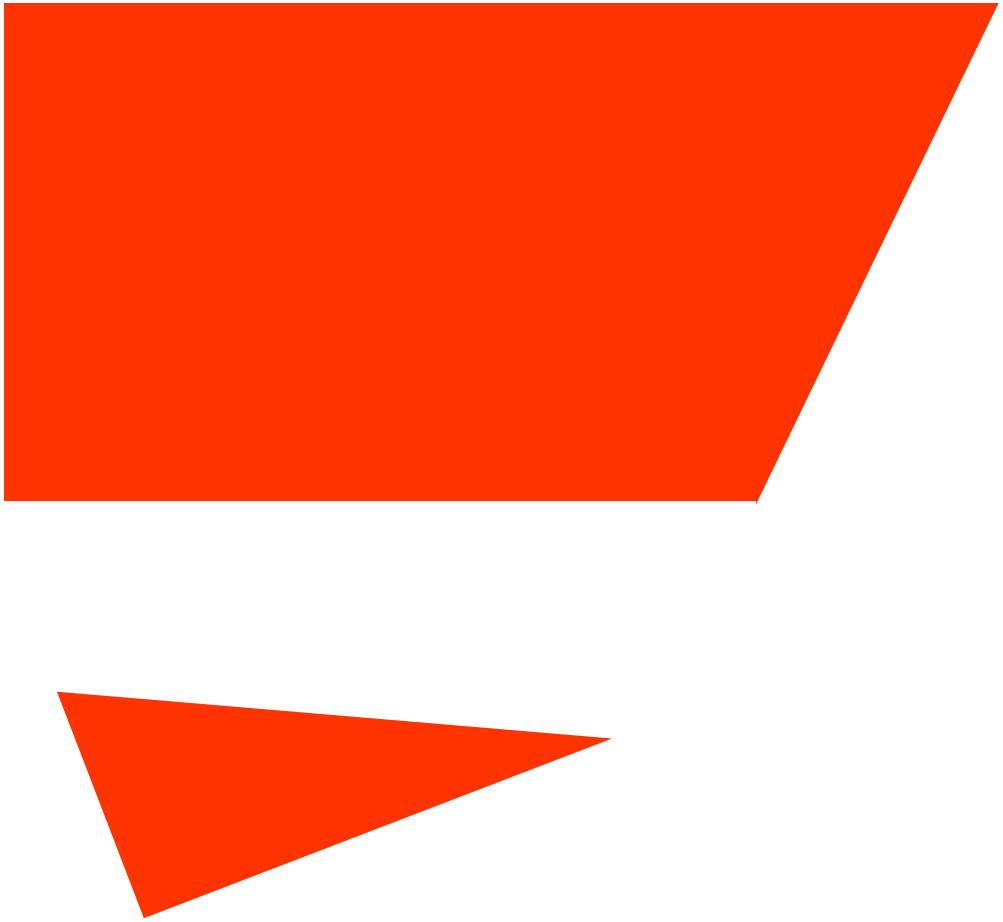

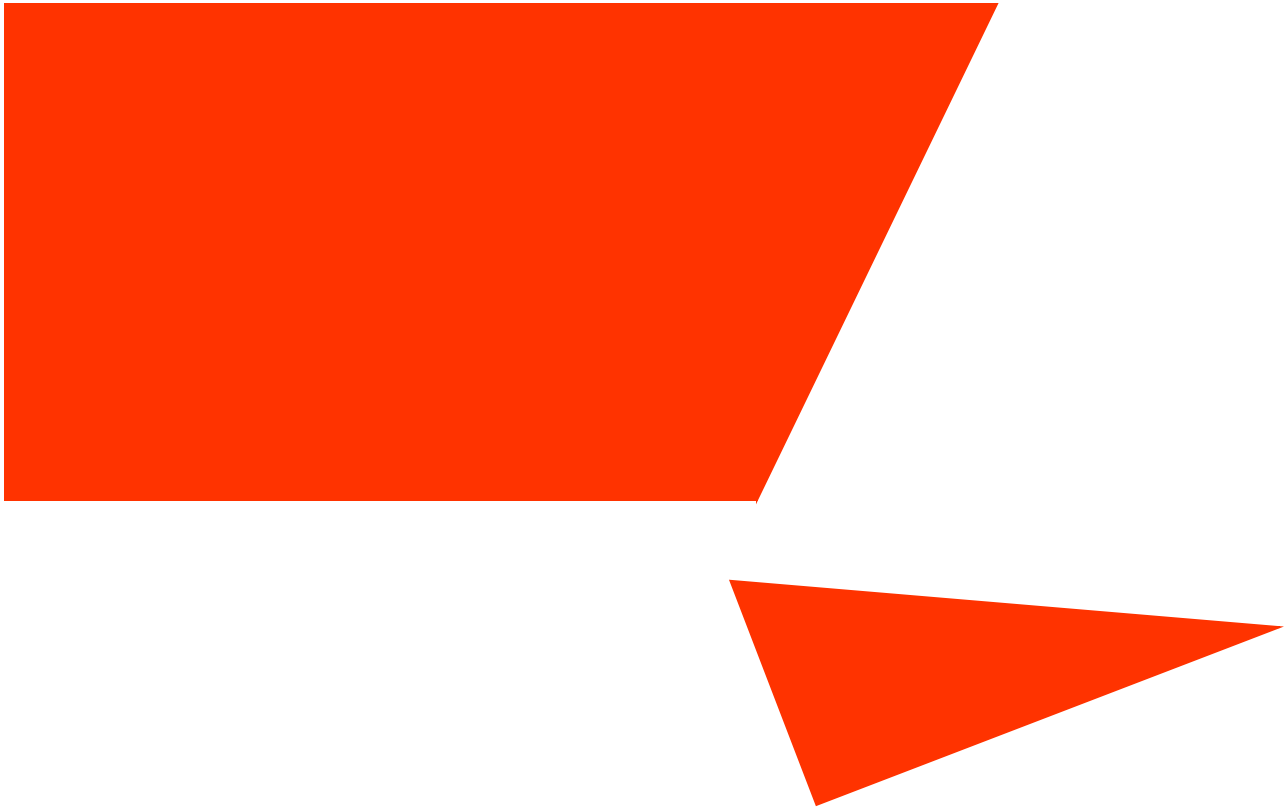

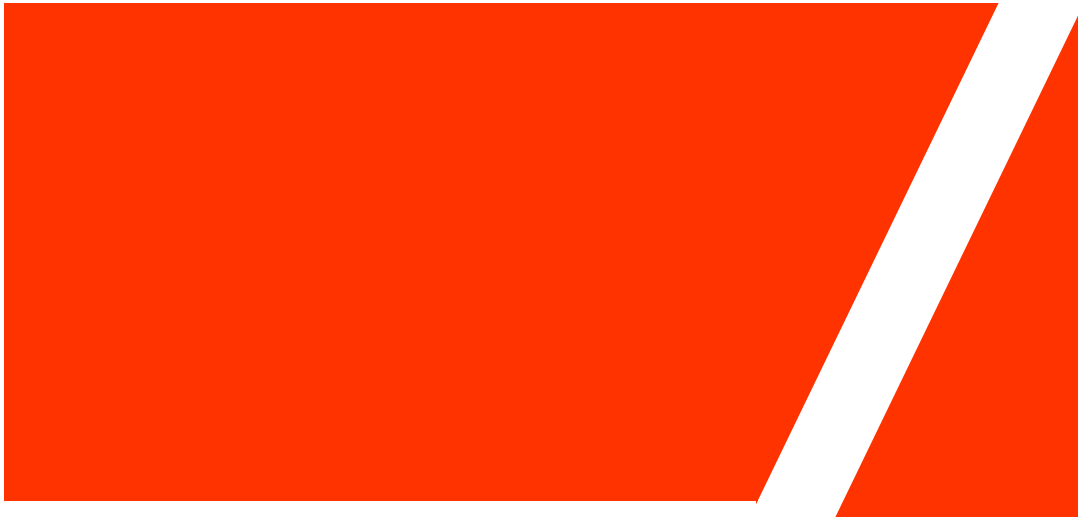

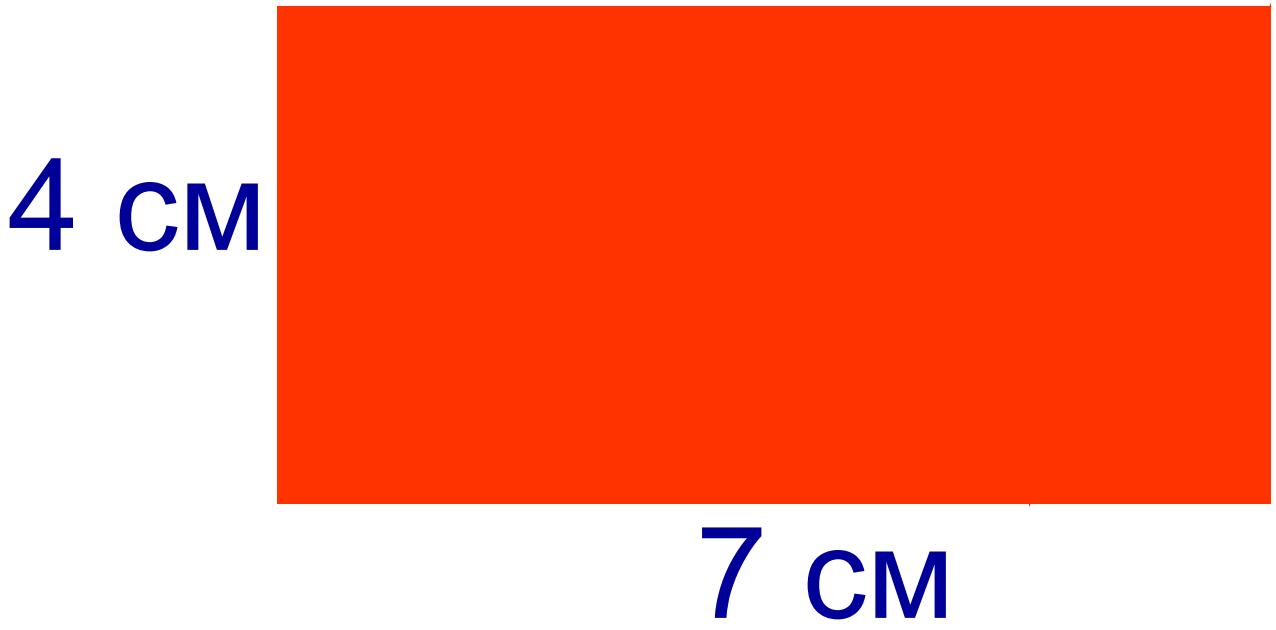

Найдите площадь параллелограмма

(разрежьте его на две части, составьте прямоугольник, выполните измерения, вычислите площадь)

4 см
7 см

$a = 4$ см

$b = 7$ см

$S = a \cdot b$

$S = 4$ см $\cdot$ 7 см

$S = 28$ см^2

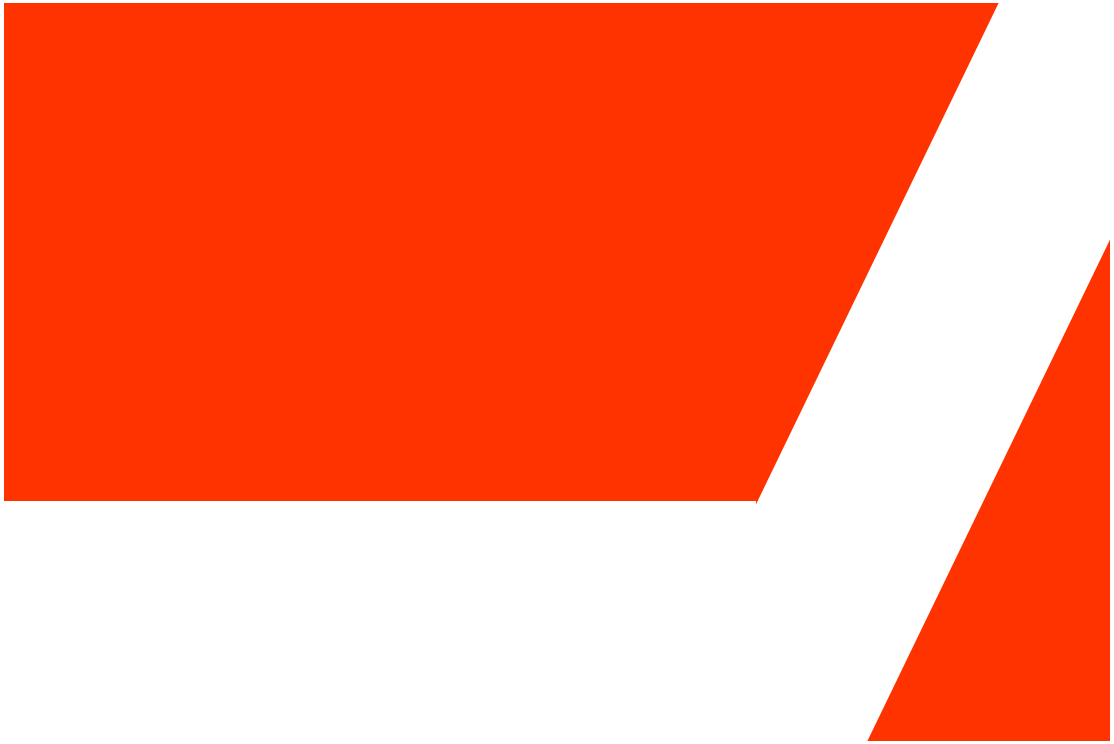

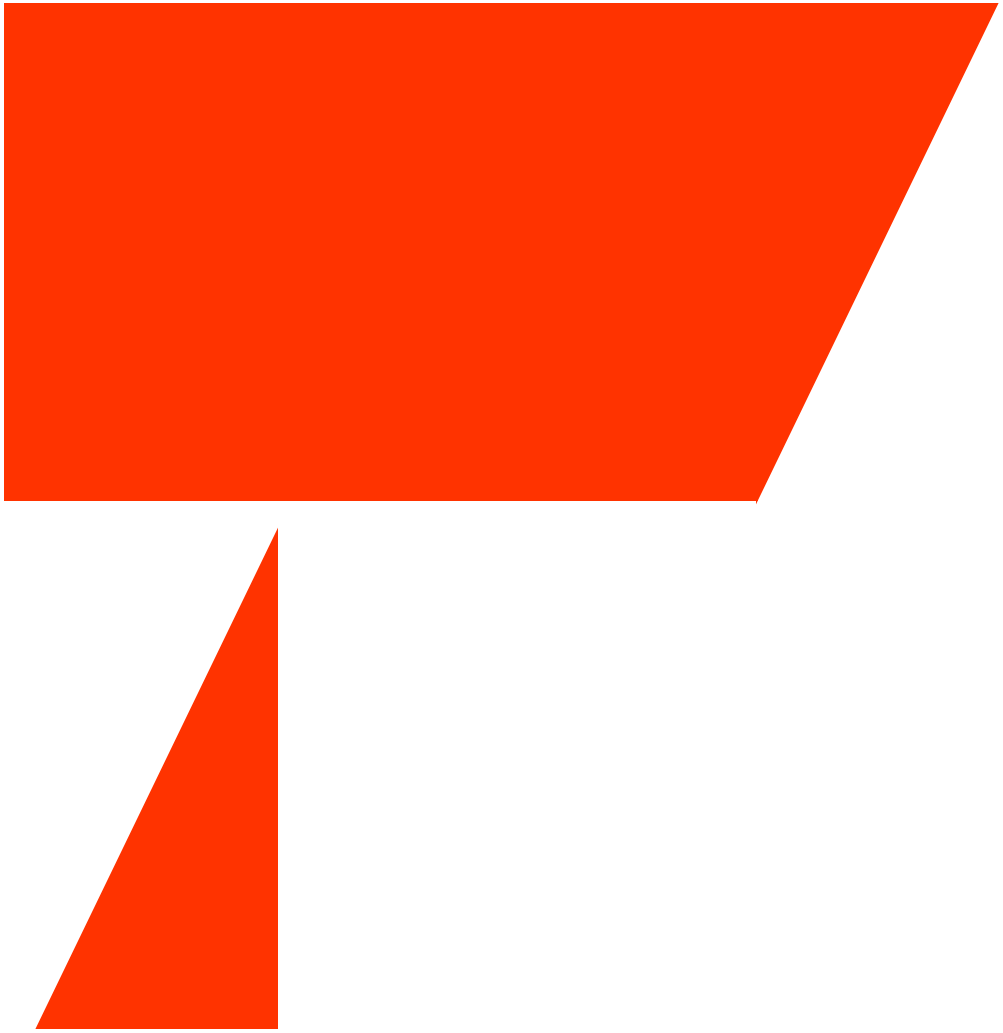

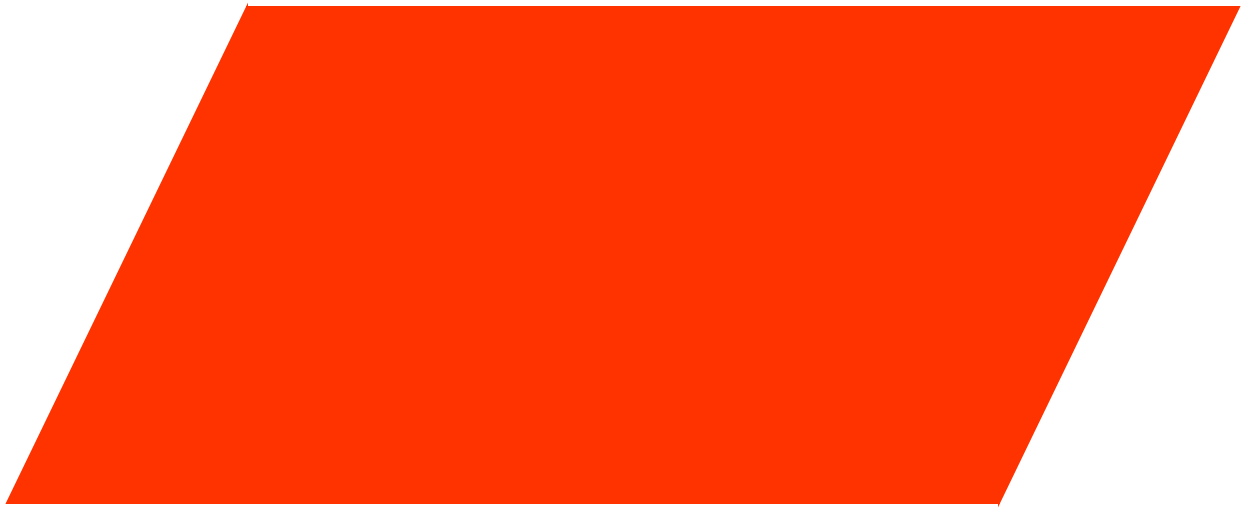

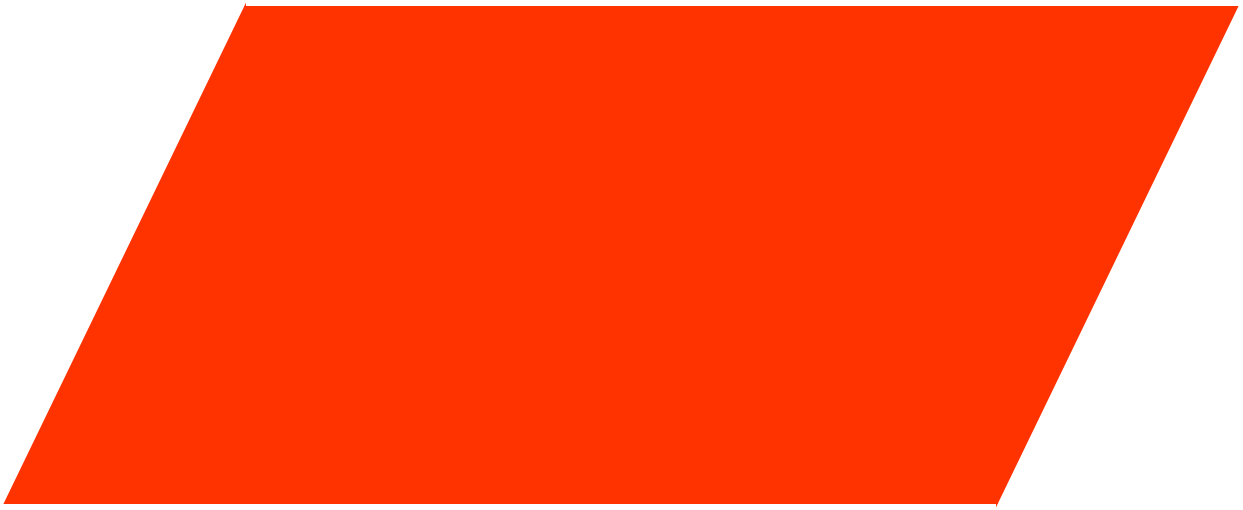

$S = 28$ см^2