Ģeometriskās figūras

05.02.21

Многоугольники

Многоугольник – фигура у которой много углов.

Треугольник
Четырехугольник
Пятиугольник
Шестиугольник
Семиугольник
Восьмиугольник
Девятиугольник и т.д.

Многоугольники

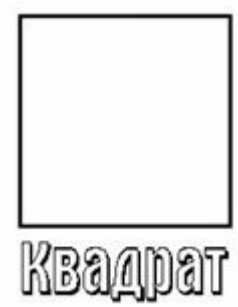

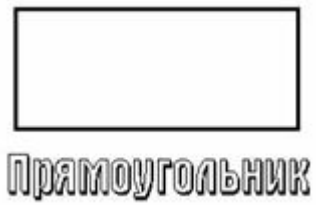

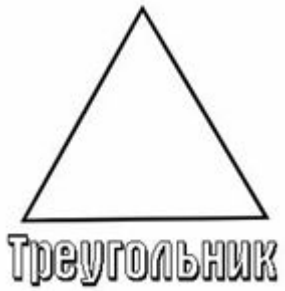

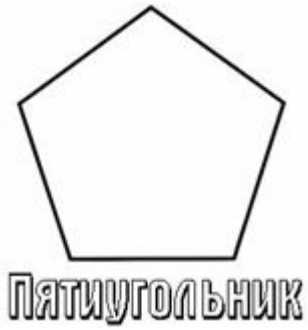

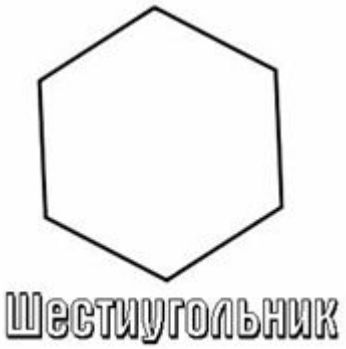

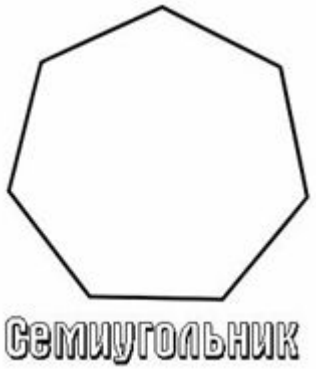

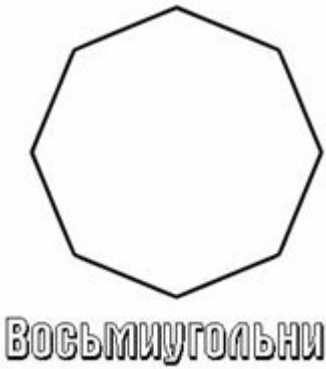

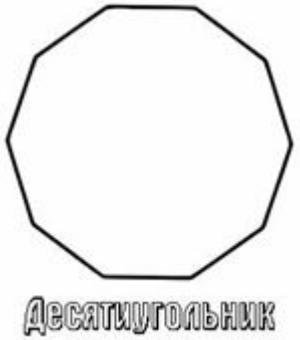

Найди среди данных фигур четырёхугольники, выпиши номера.

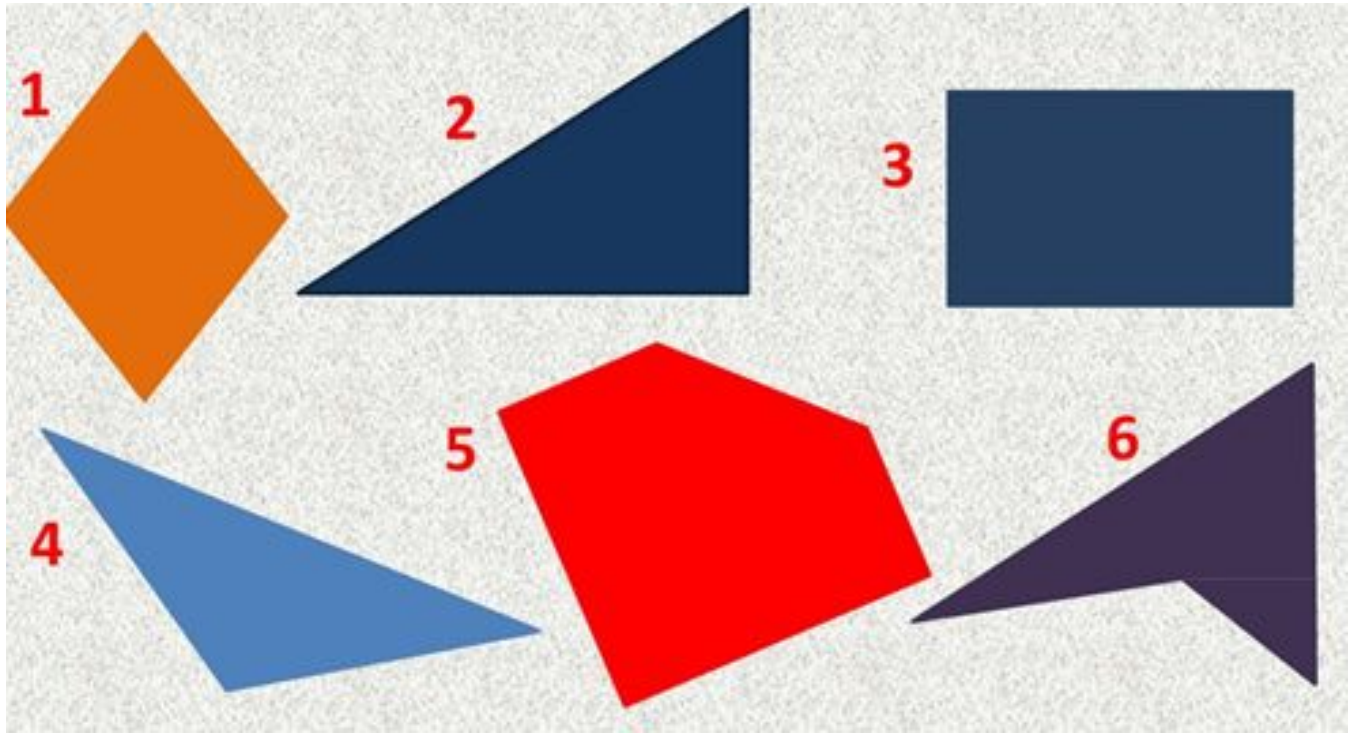

Какие фигуры являются пятиугольниками, запиши.

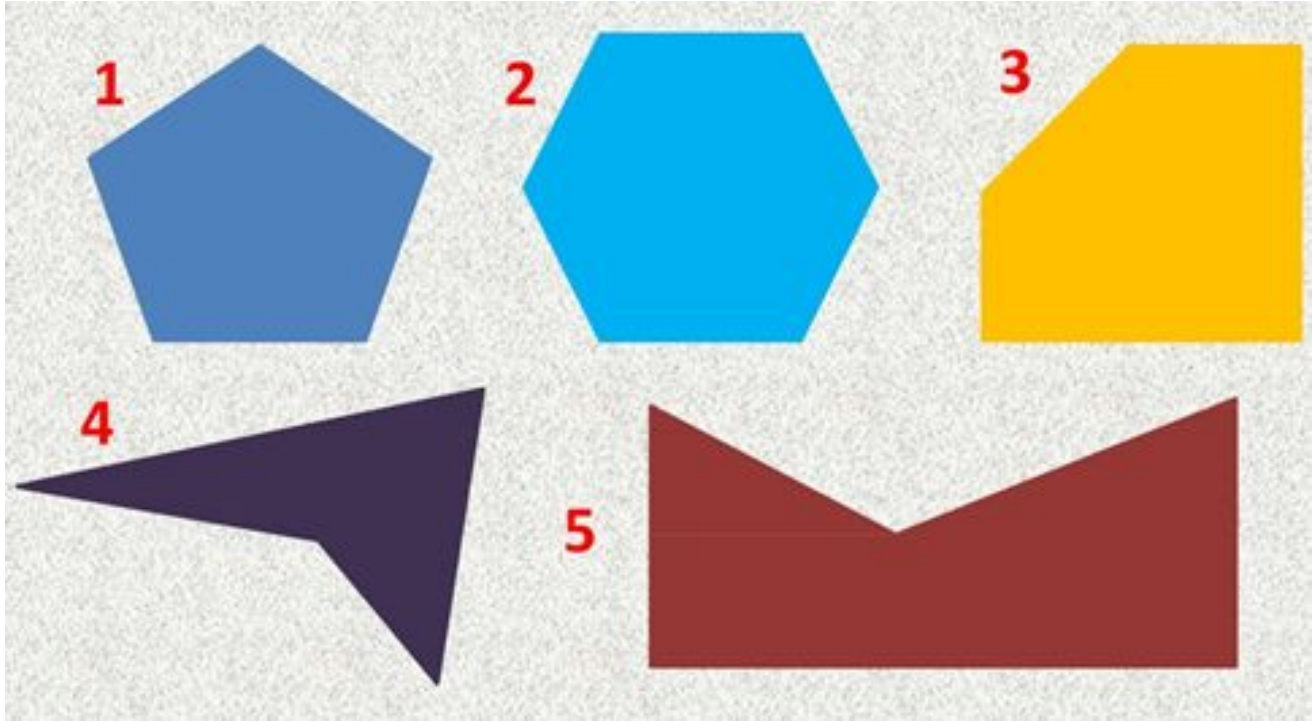

Рассмотри фигуры и заполни таблицу

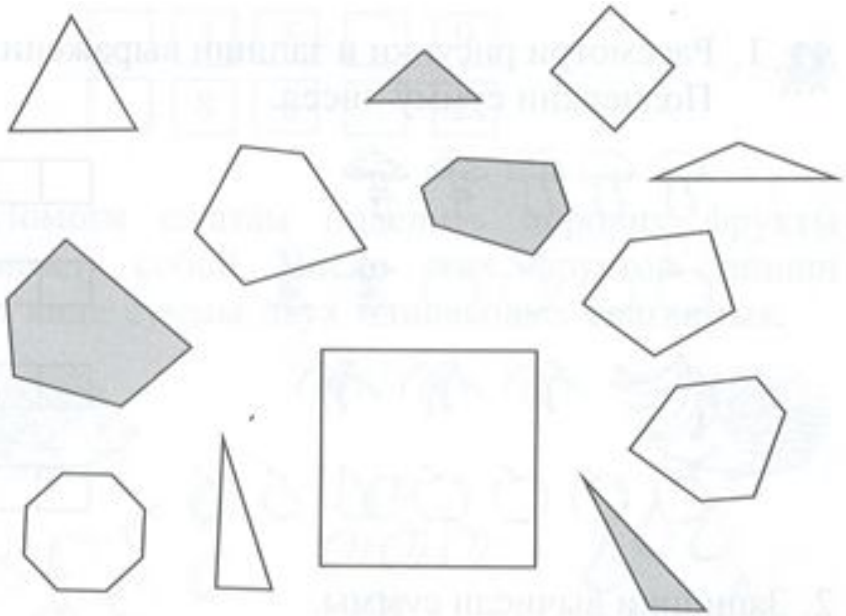

	тре-угольники	квадраты	шести-угольники	пяти-угольники
Белые	3			
Серые	2			
Всего	5			