Математика

Сьогодн
10.05.2022

Урок
№ 6

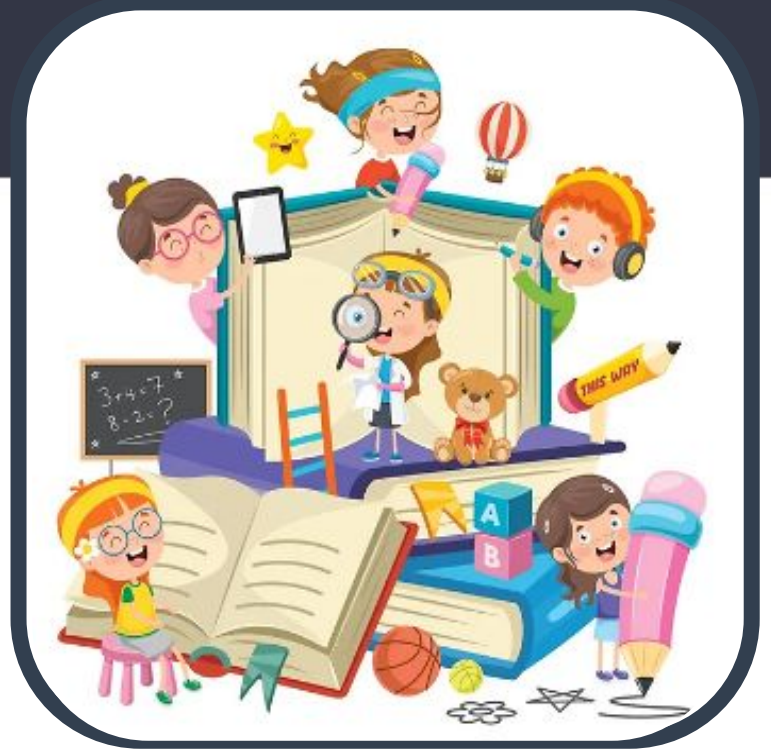

Порівняння предметів за довжиною, шириною,

Сьогодні
10.05.2022

Організація класу

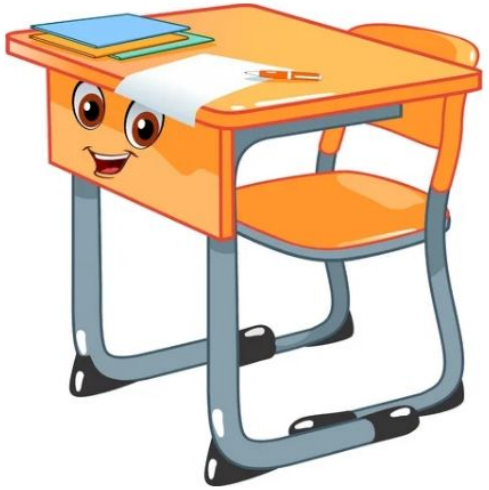

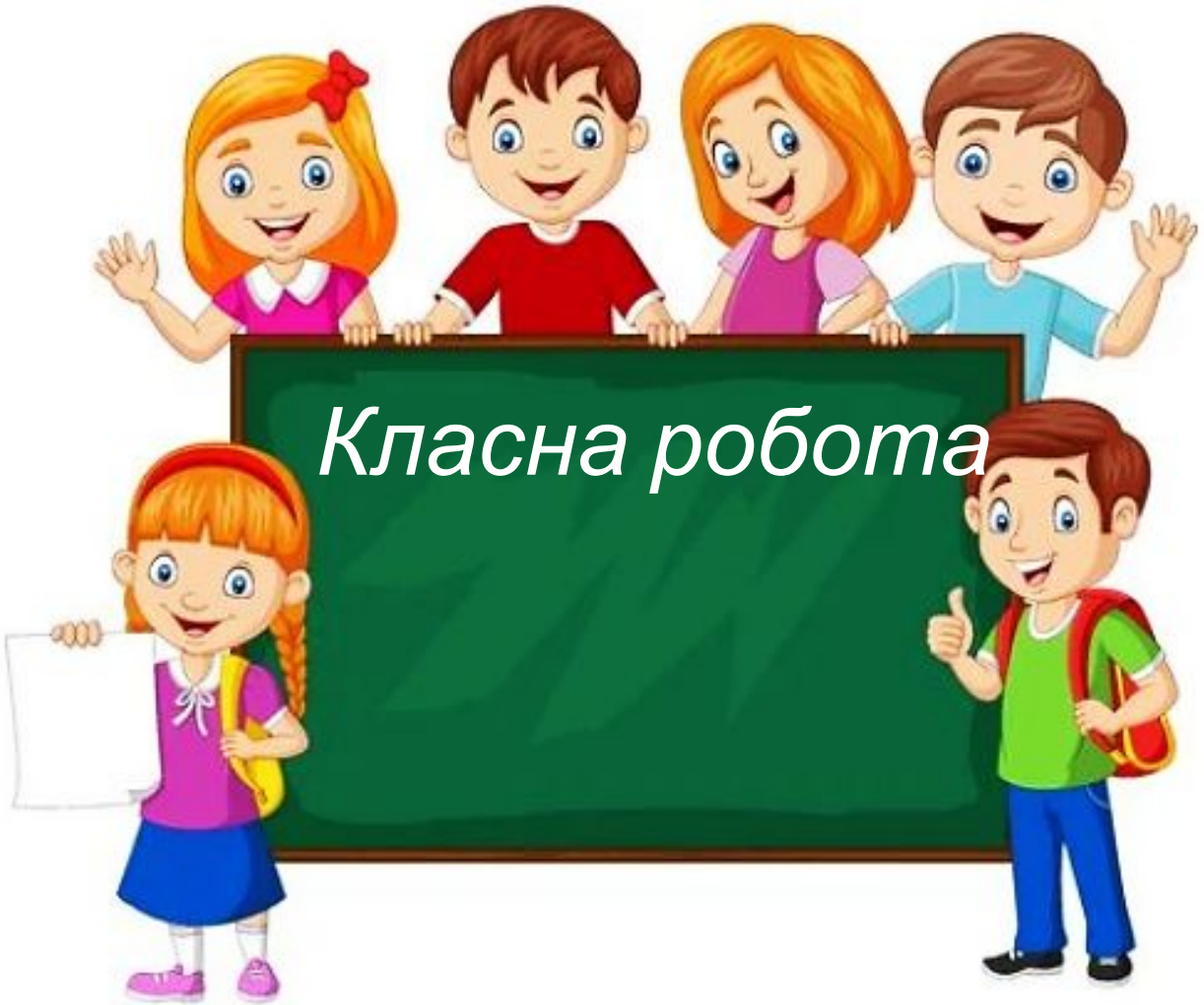

Уже дзвінок нам дав сигнал:
Працювати час настав.
Тож і ми часу не гаймо.
Роботу швидше починаймо.

Сьогодні
10.05.2022

Лічба

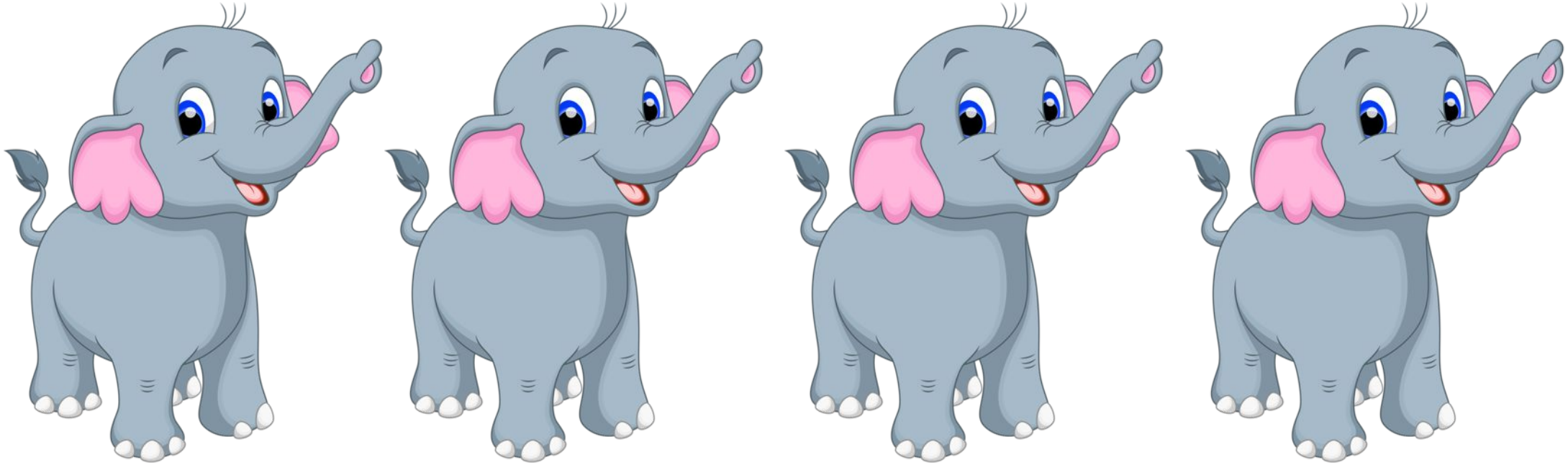

Сьогодні
10.05.2022

Лічба. Від 1 до 8

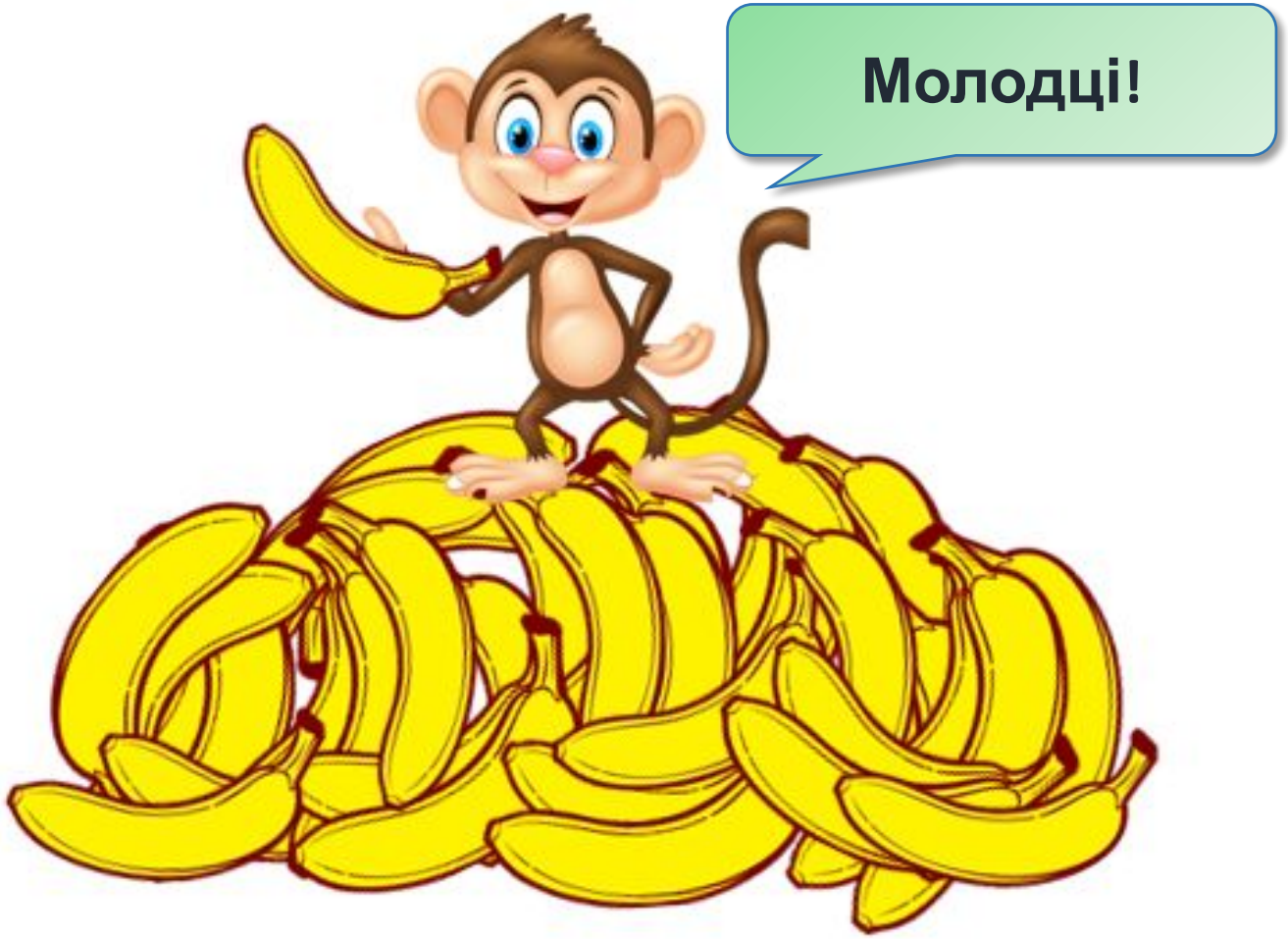

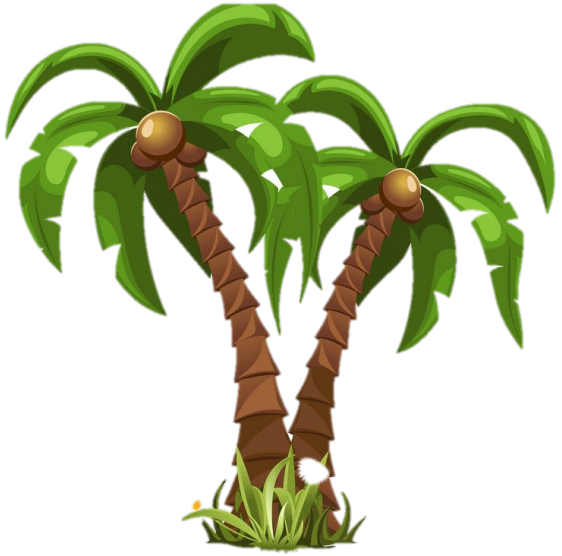

Сьогодні
10.05.2022

Лічба. Геометричні фігури

За формою

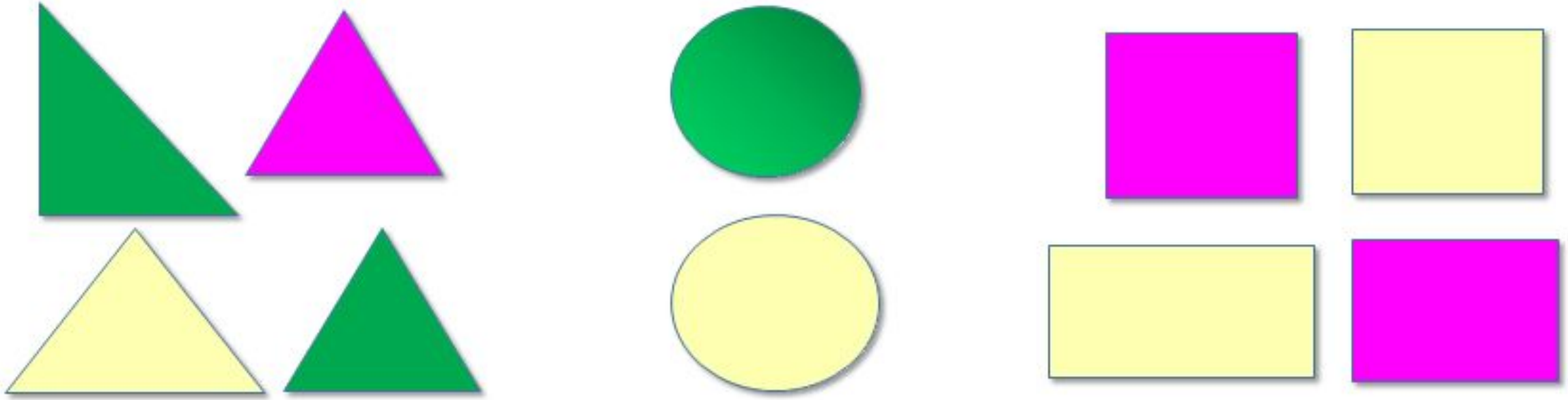

Скільки?

Які фігури ви знаєте?

В які групи можна об'єднати фігури?

Сьогодні
10.05.2022

Здогадайся про кого мова

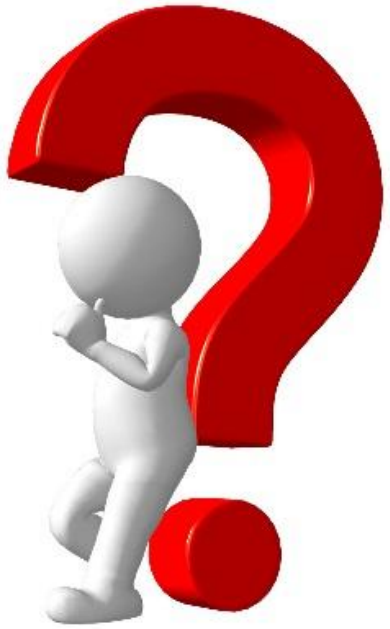

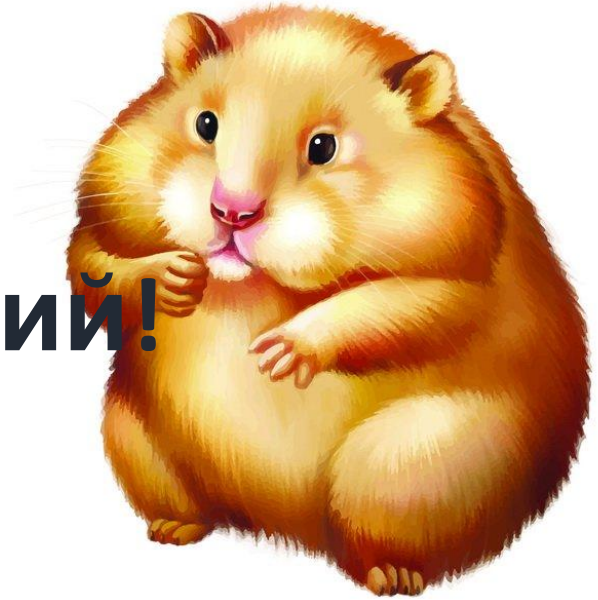

Я влаштовуюся вправно:
І у мене є комора.
Де комора?
За щокою!
Ось я хитренький який!

Хом'як

Сьогодні
10.05.2022

Мотивація навчальної діяльності. Вправа «Ховрах та хом'як»

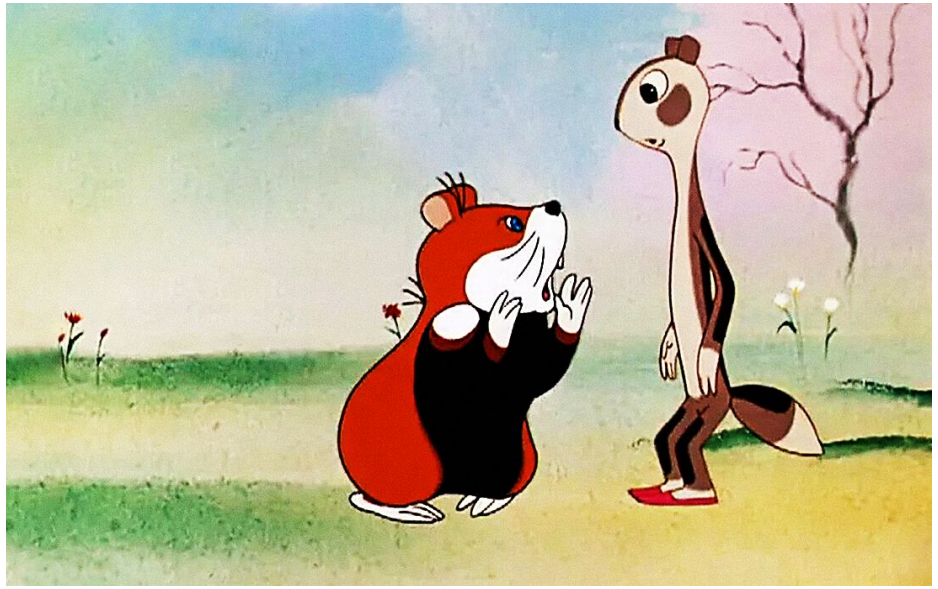

Чим вони відрізняються?
Один високих інший – низький.
Ховрах тонкий (худий), а хом'як товстий.

Сьогодні
10.05.2022

Повідомлення теми та завдань уроку

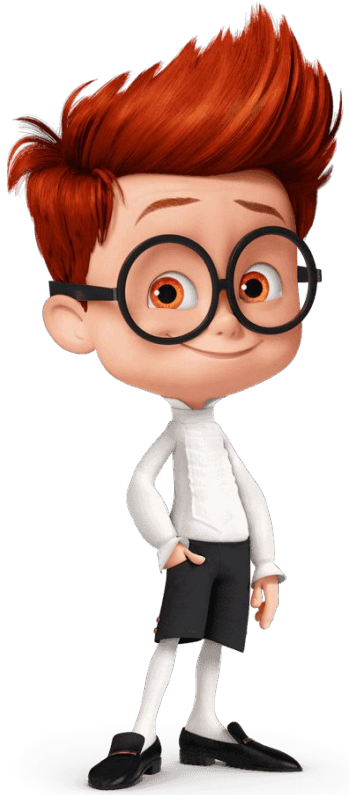

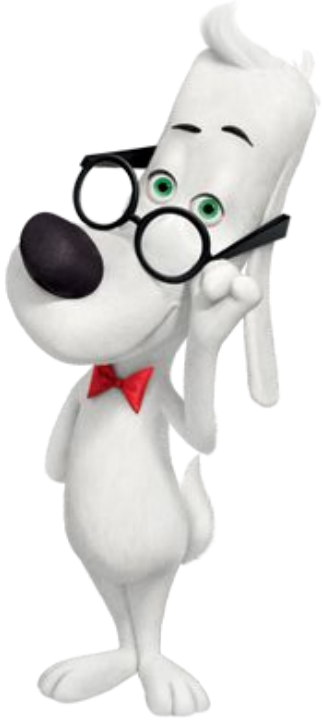

- Сьогодні на уроці ми будемо порівнювати предмети за ознаками, пов'язані з такими величинами: висота, довжина, ширина.

Сьогодні
10.05.2022

Робота з підручником. Порівняння предметів за довжиною

- Скільки тваринок на малюнку?
- У кого з них довші вуха? У кого довший хвіст?
- Скільки птахів? У кого довші лапи? У кого довший дзьоб?

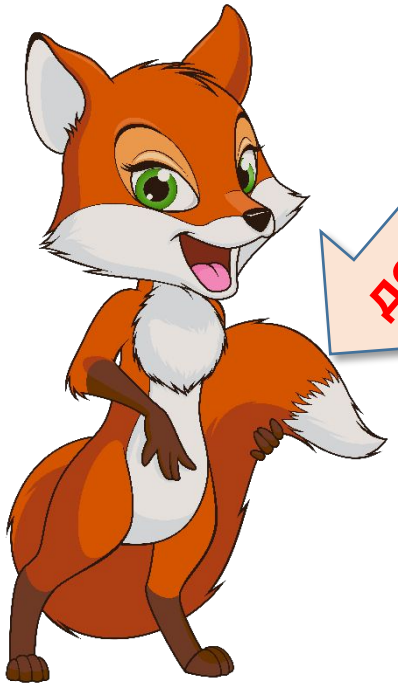

довший хвіст

лисичка

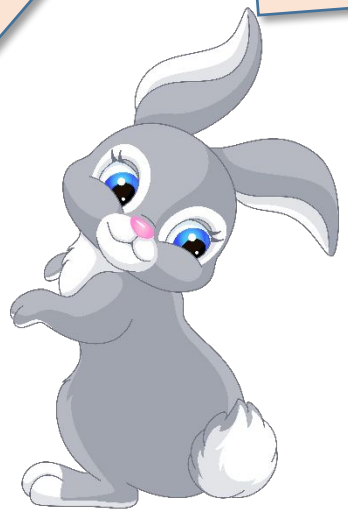

довші вуха

зайчик

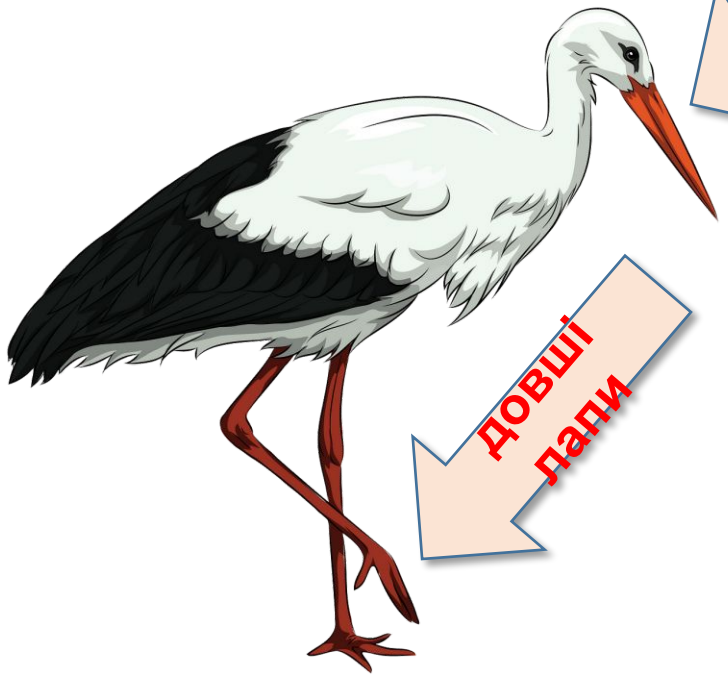

довші лапи

довший дзьоб

лелека

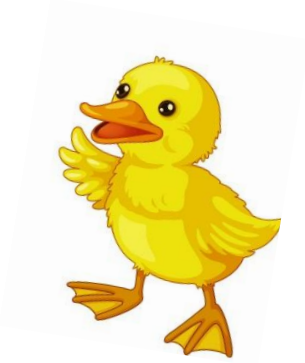

каченя

Підручник. Сторінка

8

Сьогодні
10.05.2022

Здогадайся про кого мова

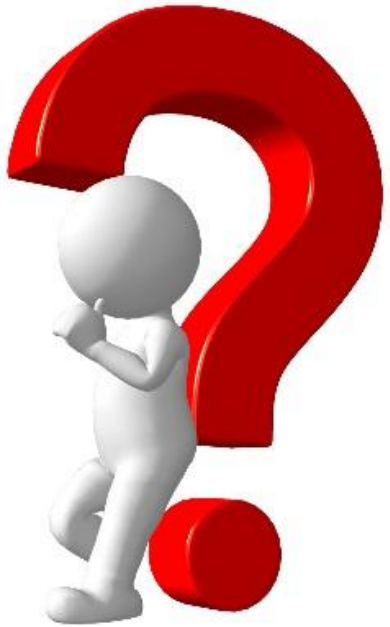

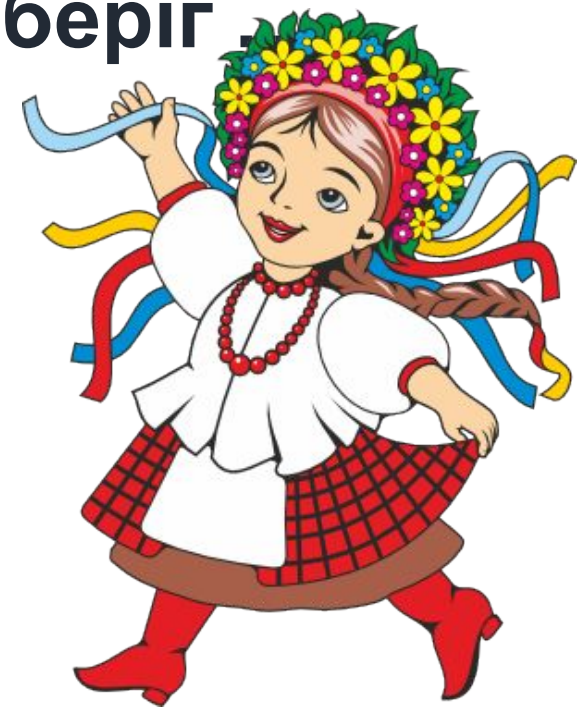

Ой цвіте на Україні красне літо.
В'яжуть стрічку й квіточку в стіжок,
Ой збирають чорноброві в гаю квіти,
Щоб до танцю вбратись в оберіг .

Вінок

Сьогодні
10.05.2022

Робота з підручником. Порівняння предметів за довжиною, шириною

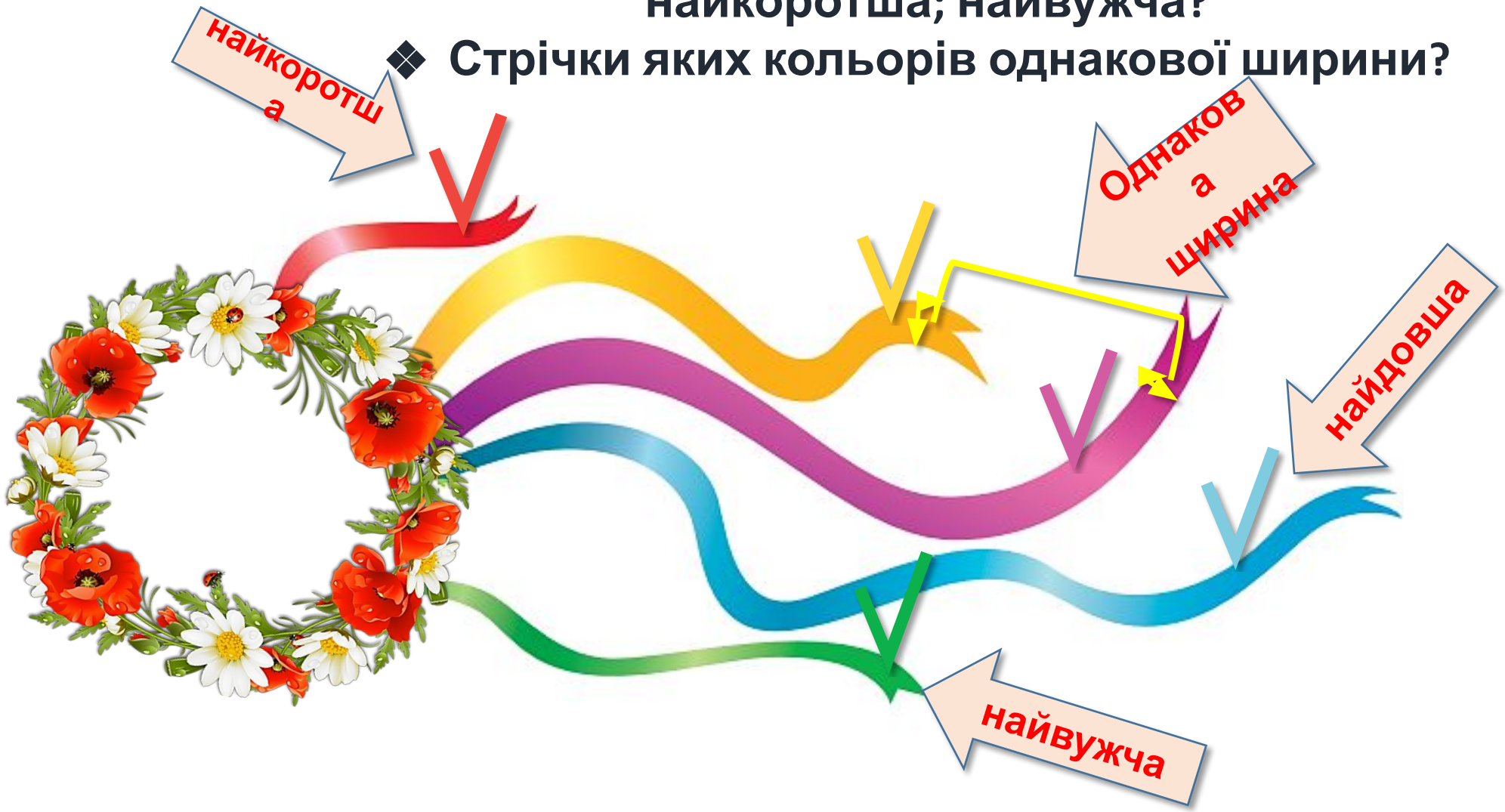

- Стрічка якого кольору у віночку найдовша; найкоротша; найвужча?
- Стрічки яких кольорів однакової ширини?

Підручник. Сторінка
8

Сьогодні
10.05.2022

Робота з підручником. Порівняння предметів за висотою

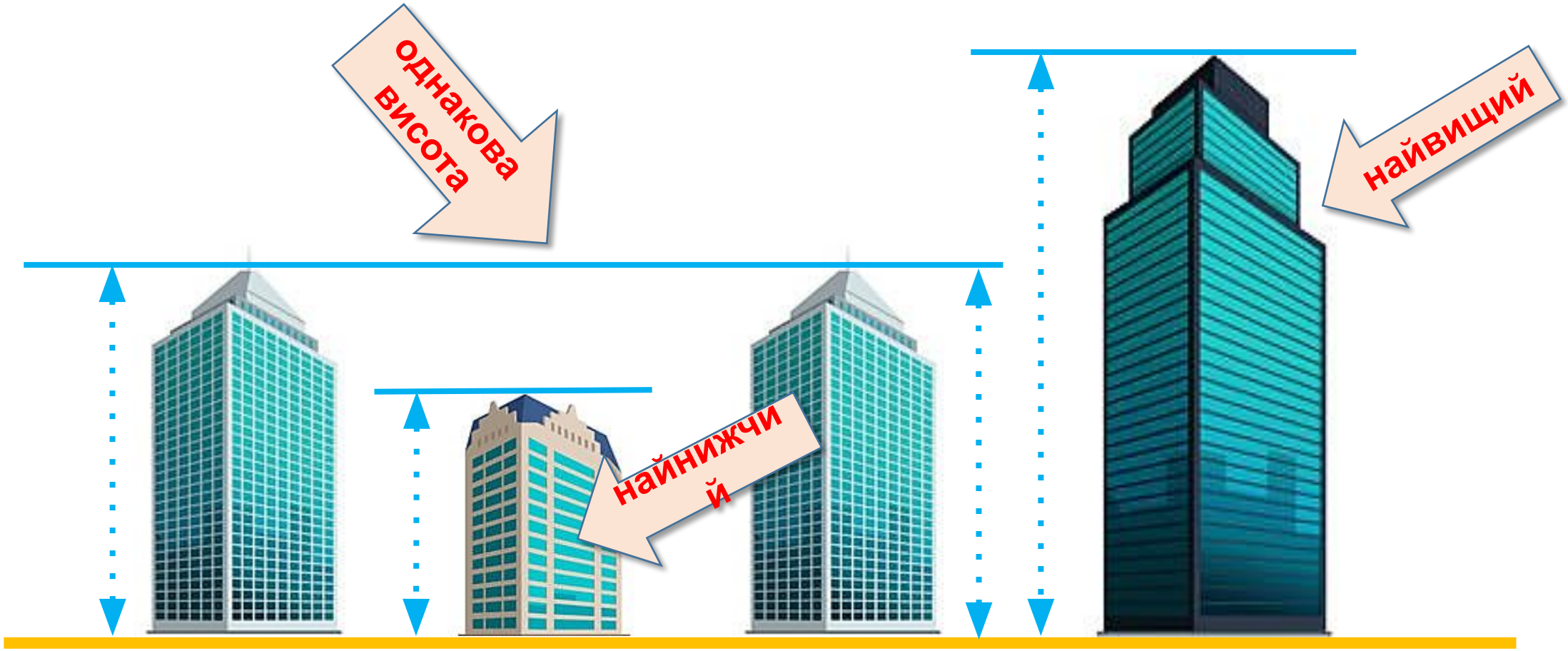

- Який будинок найвищий; найнижчий?
- Чи є будинки, однакової висоти? Вкажи їх.

Підручник. Сторінка
8

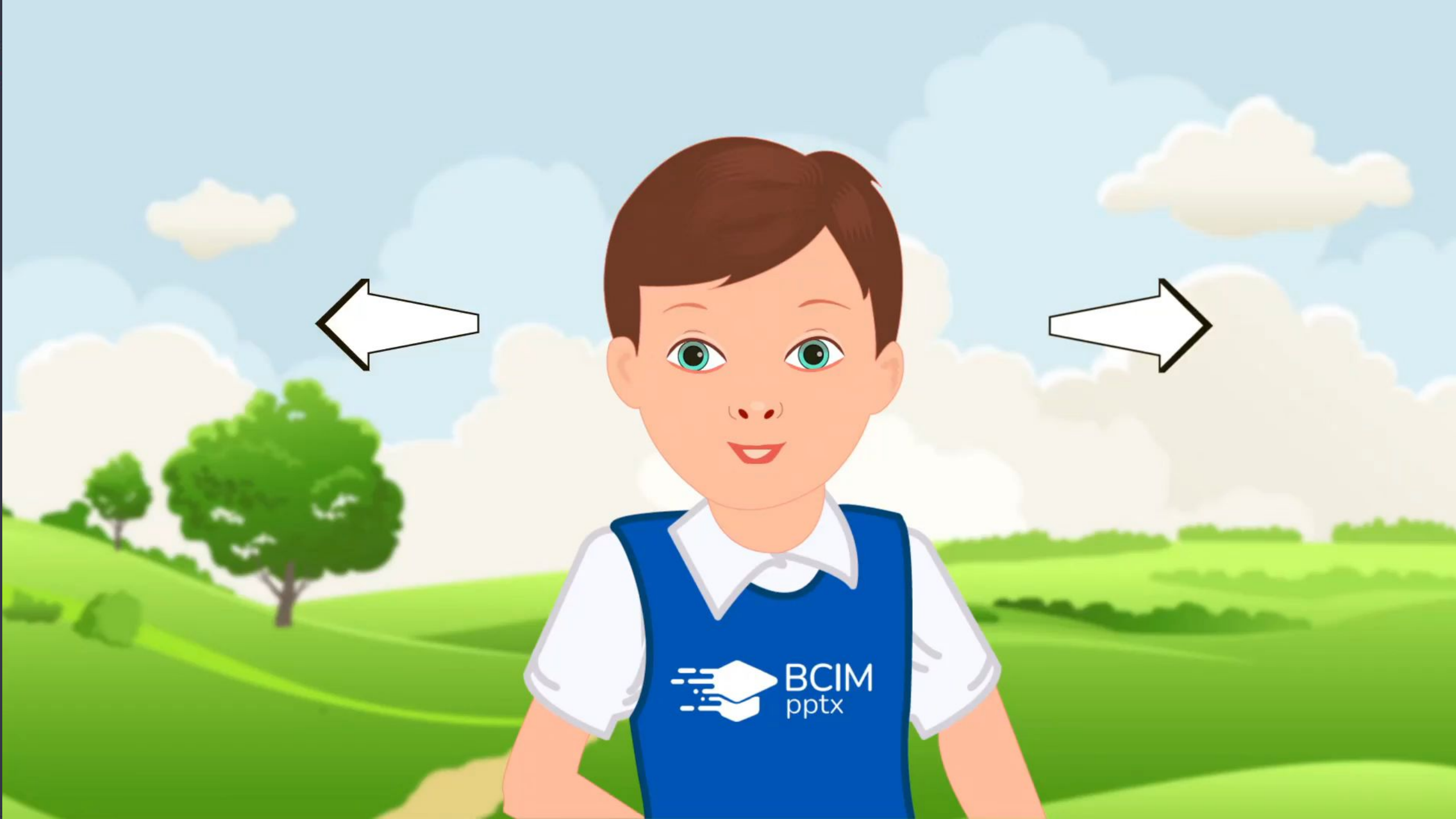
BCIM
pptx

Сьогодні
10.05.2022

Вправа «Хто довший? Хто коротший?»

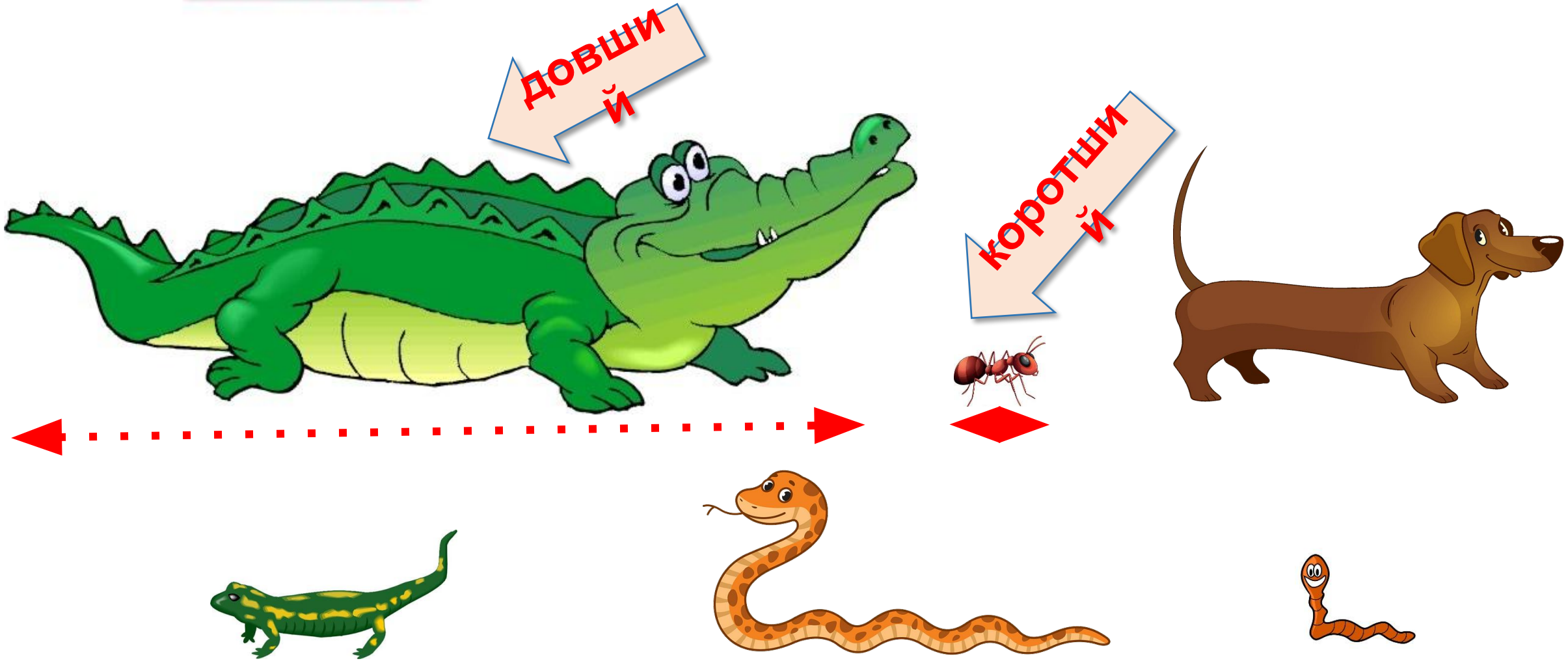

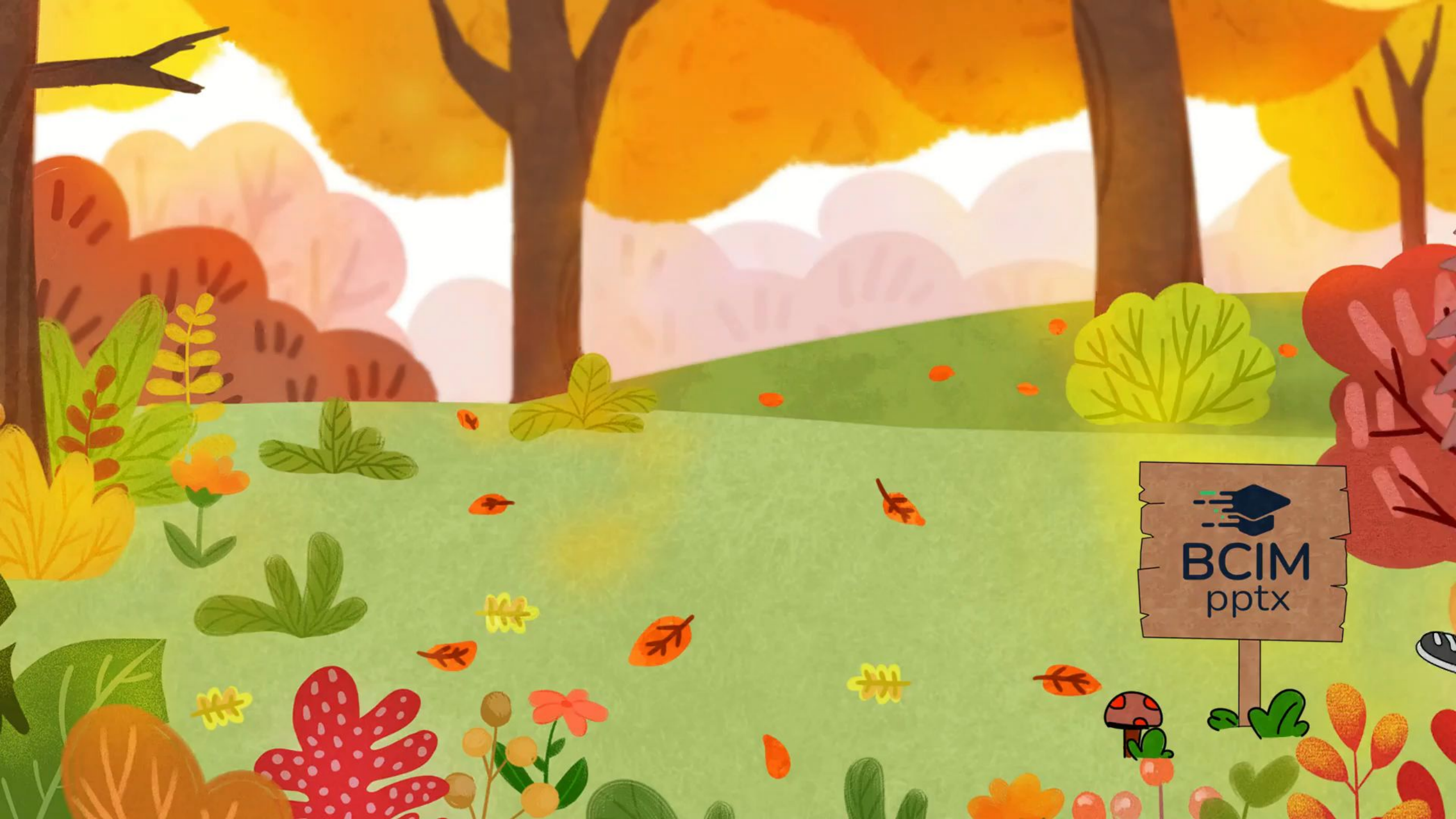
BCIM
pptx

Сьогодні
10.05.2022

Настанова вчителя. Сиди правильно

Як ви повинні сидіти за партою?

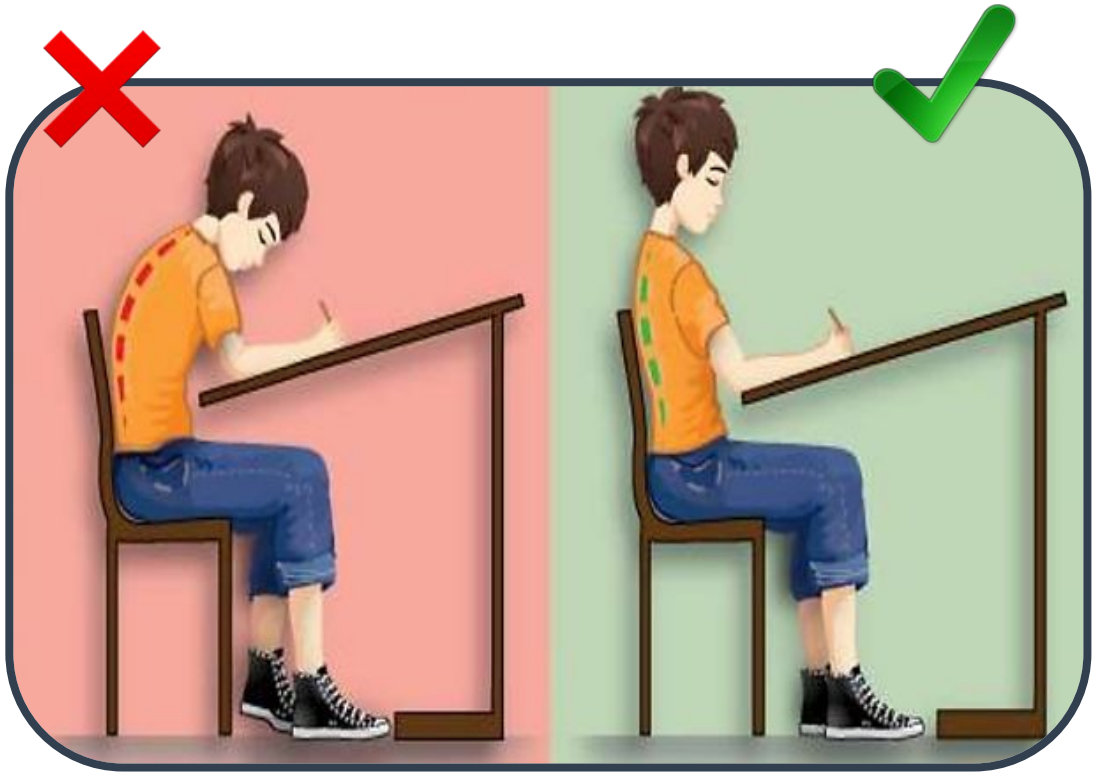

- ✔Ноги повинні стояти повною ступнею на підлозі.
- ✔Спина рівна.
- ✔Голова нахилена вниз так, аби бачити, що позначено у зошиті.
- ✔Лікті – на парті так, аби не звисали.
- ✔Між партою і грудьми має бути відстань на ширину долоні.

Сьогодні
10.05.2022

Настанова вчителя. Орієнтування у зошиті

Як потрібно, щоб лежав зошит? Як слід тримати олівця?

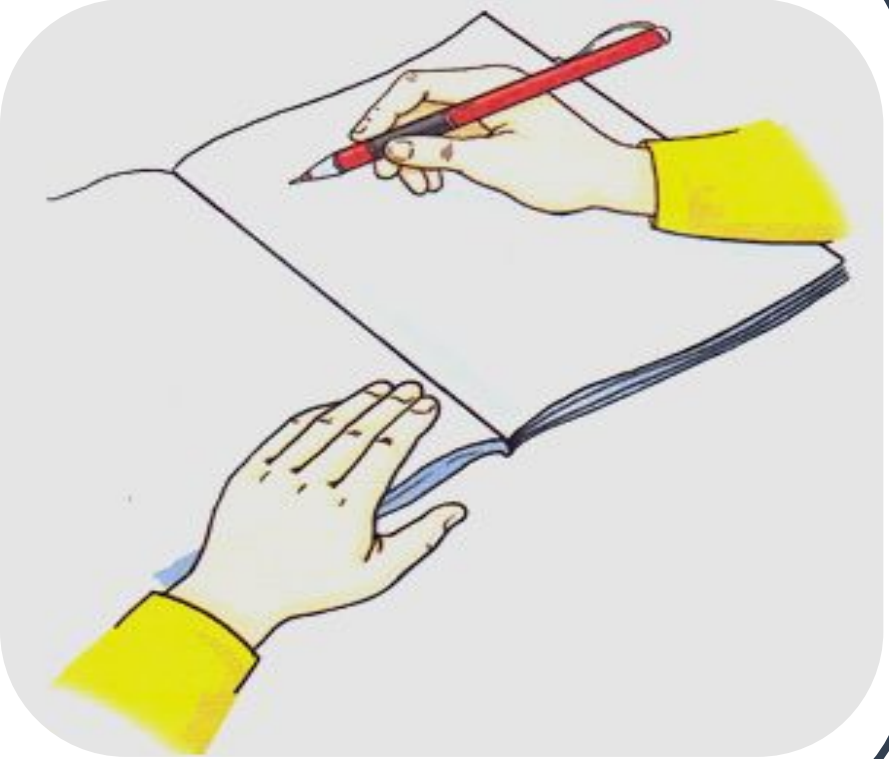

- ✔Зошит має лежати навкоси.
- ✔Олівець тримаємо тільки трьома пальцями – великим, вказівним і середнім.
- ✔Олівець більше спирається на середній палець, ми тримаємо його великим і зверху вказівним пальцем.
- ✔Усі три пальці знаходяться на відстані 2 см від кінця олівця.

Сьогодні
10.05.2022

Робота у зошиті (сторінка 6).

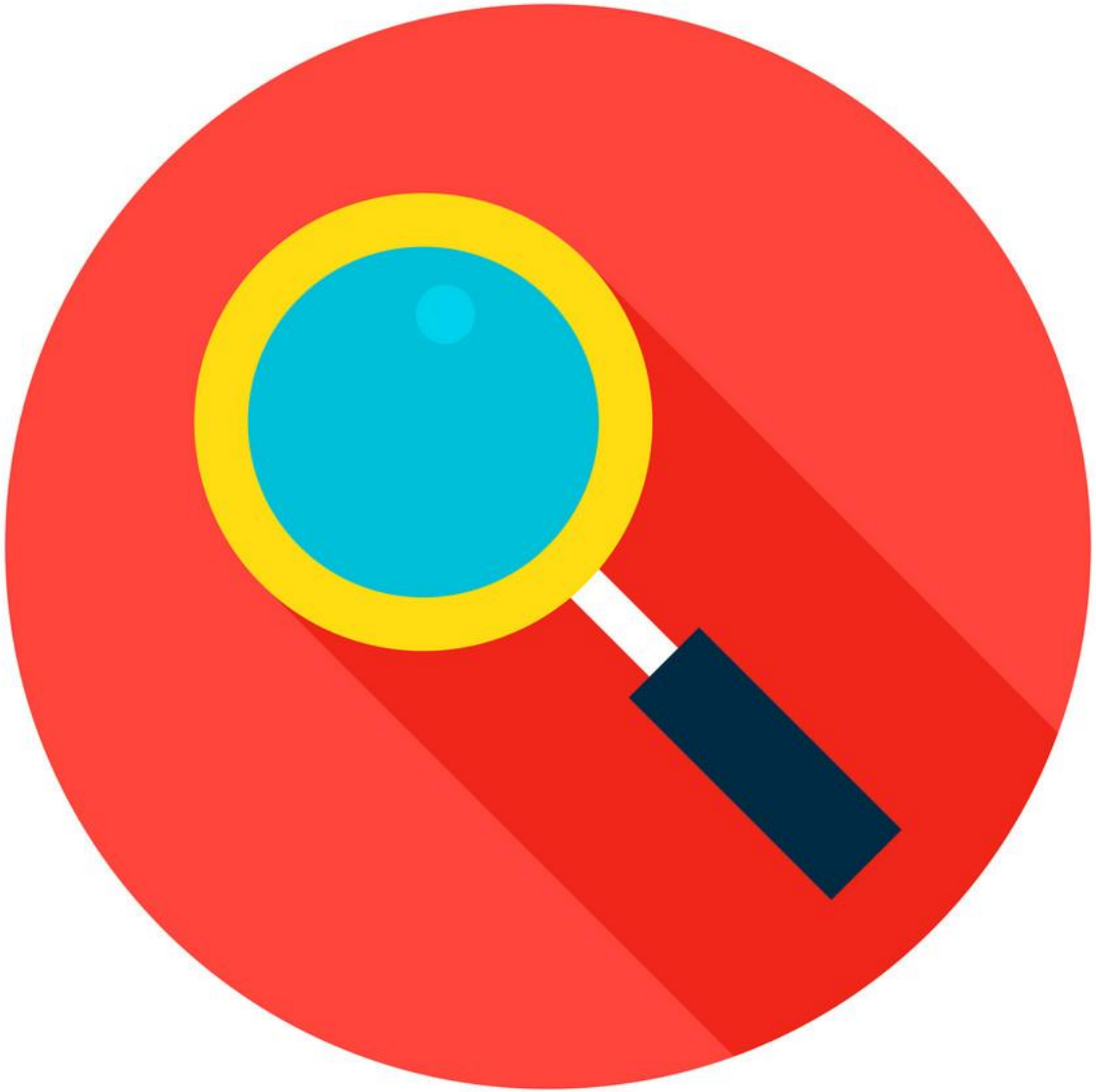

Сьогодні
10.05.2022

Робота у зошиті

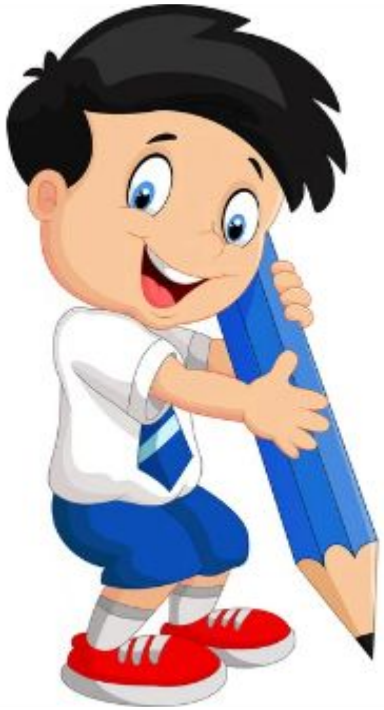

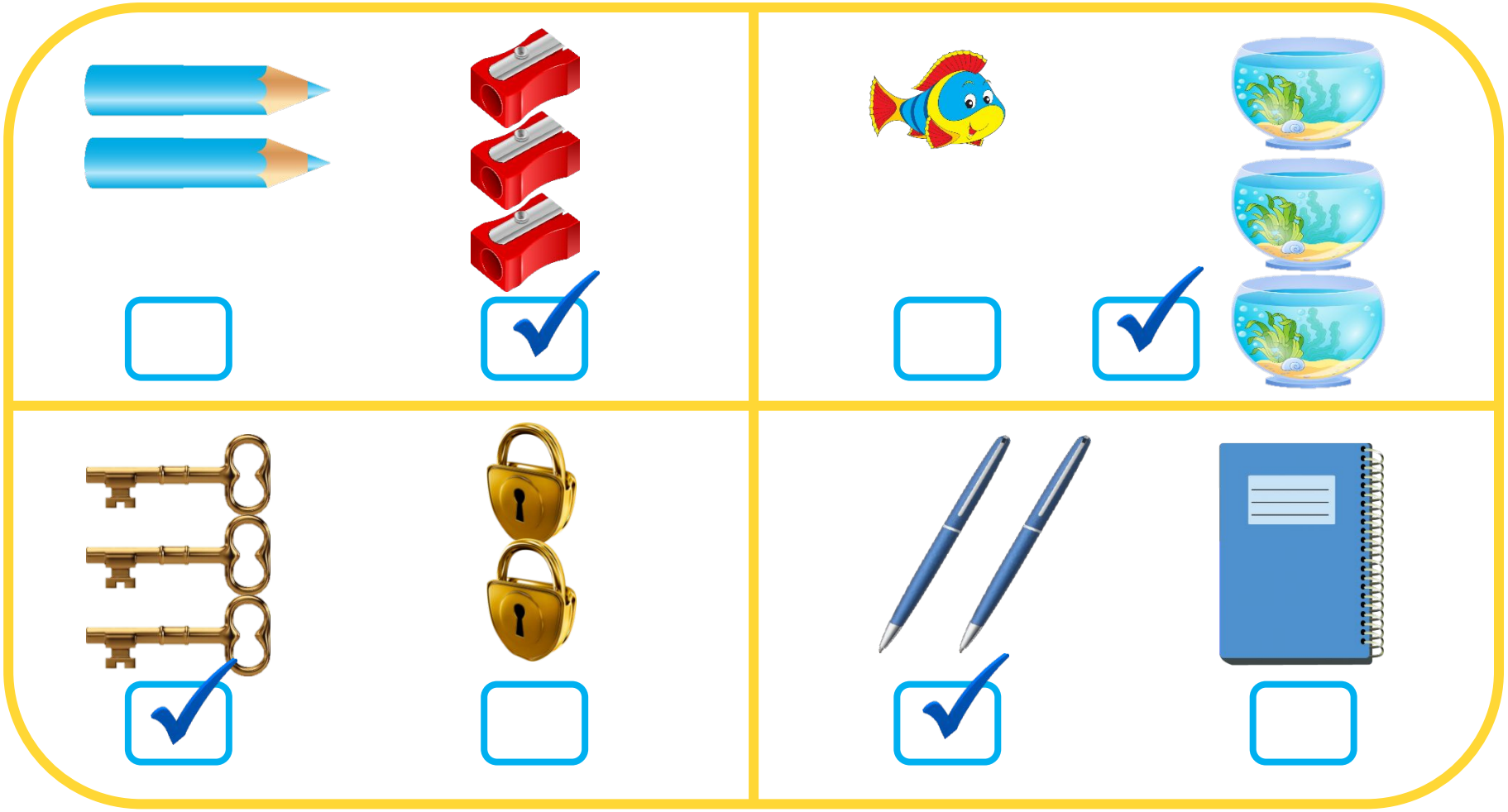

- Визначай, де об'єктів більше. Постав позначку ✓ .

Зошит. Сторінка 6

Сьогодні
10.05.2022

Робота у зошиті

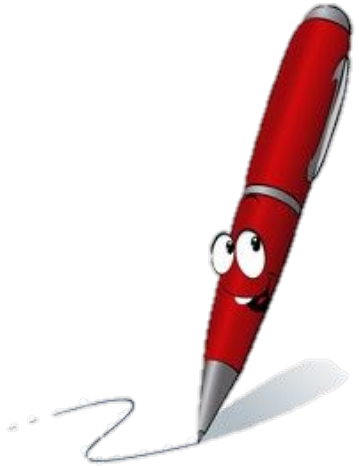

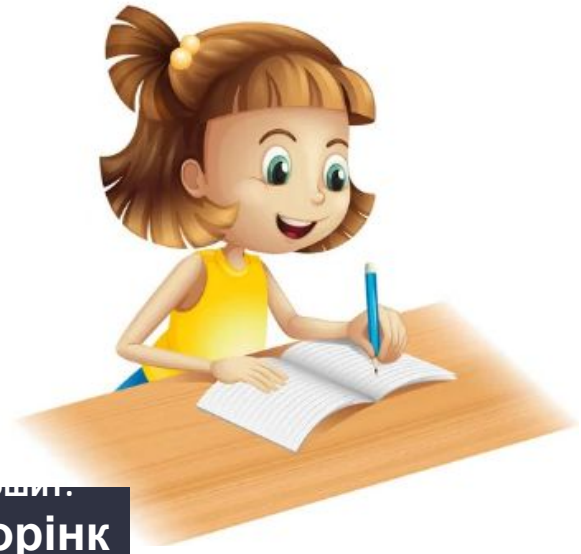

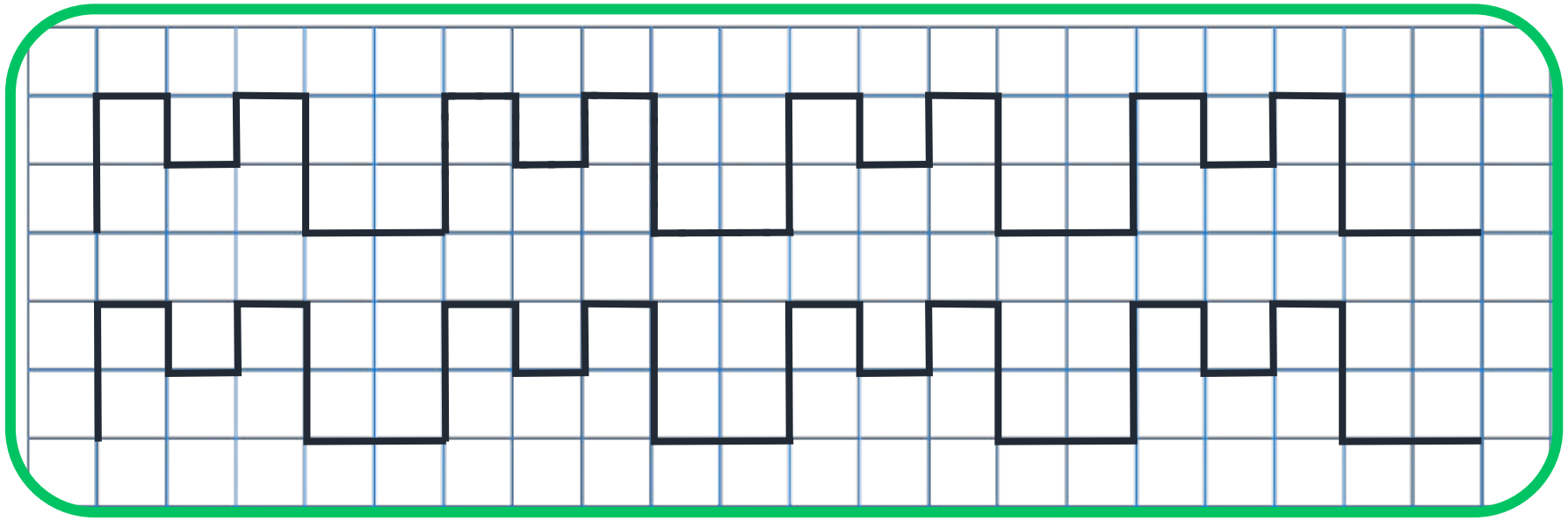

- **Допиши за зразком.**

Зошит:
Сторінка
6

Сьогодні
10.05.2022

Пальчикова гімнастика

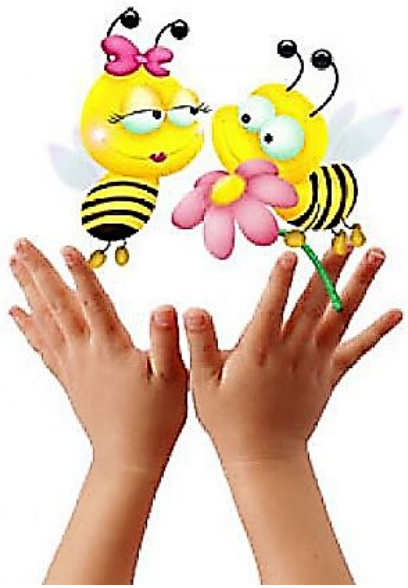

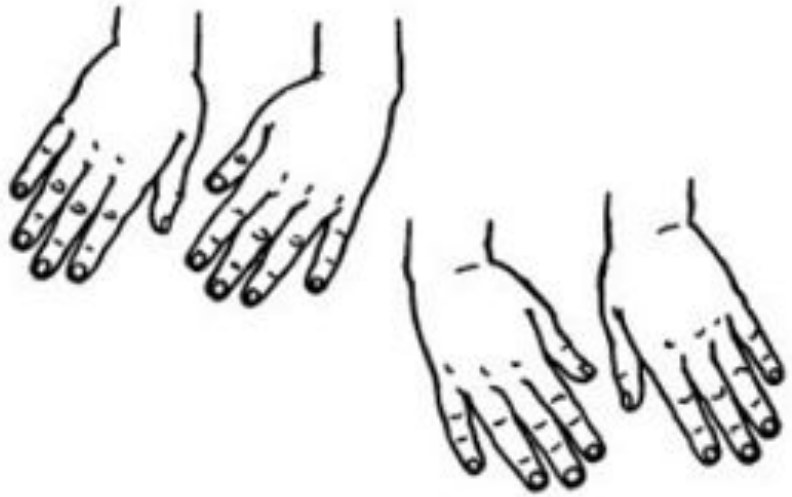

5-6 разів

Сьогодні
10.05.2022

Робота у зошиті

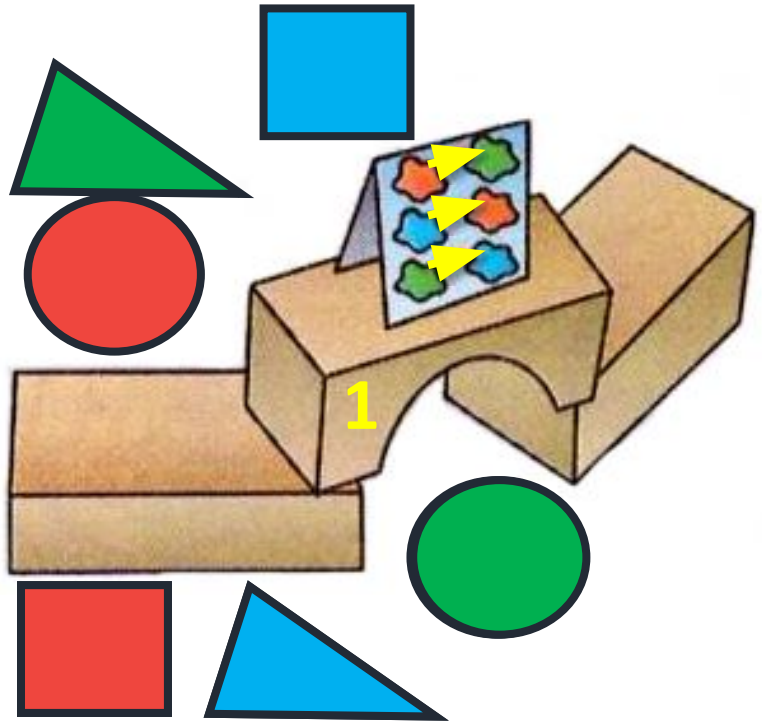

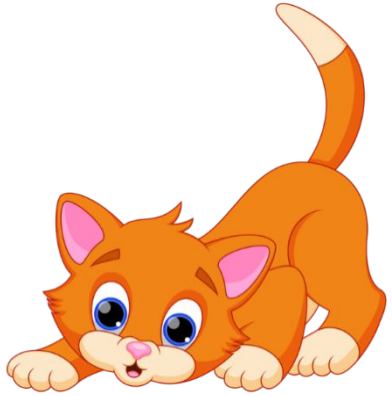

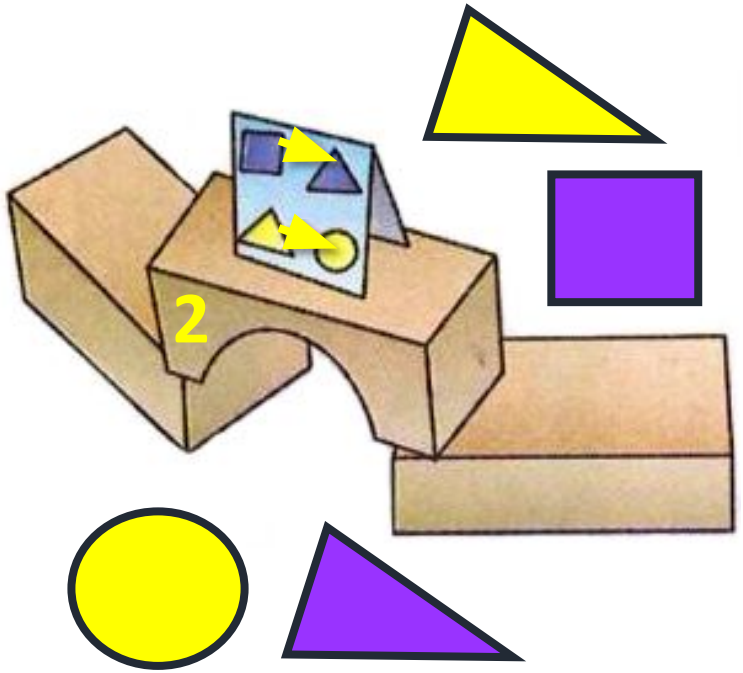

- Після проходження через «чарівну арку» фігури змінюють або колір, або форму.
- Зафарбуй фігури, які «пройшли» через першу арку.
- Намалюй фігури, які «пройшли» через другу арку.

Зошит:
Сторінка
6

Сьогодні
10.05.2022

Рухлива вправа

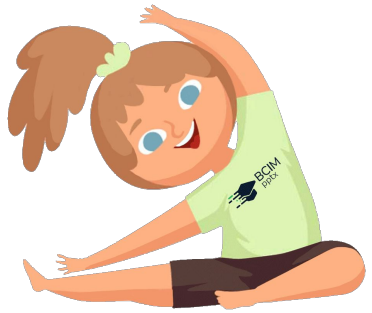
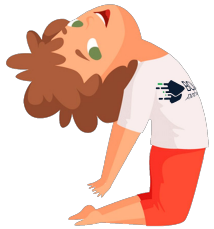
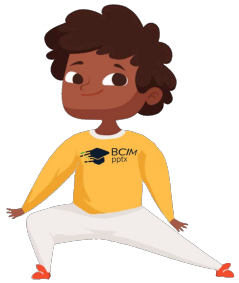
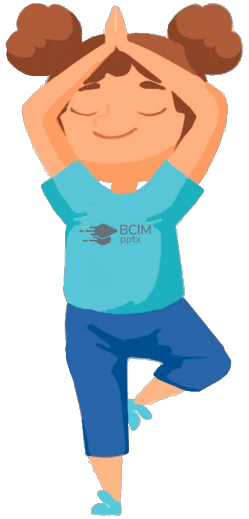

РУХЛИВА ВПРАВА

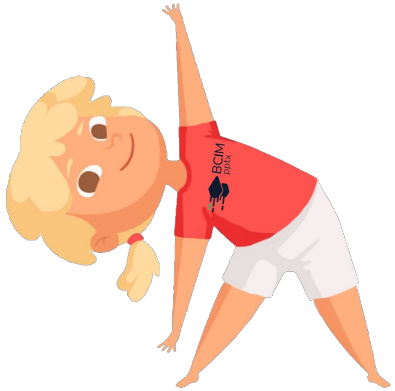
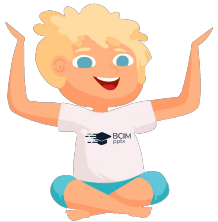
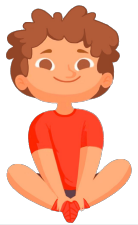
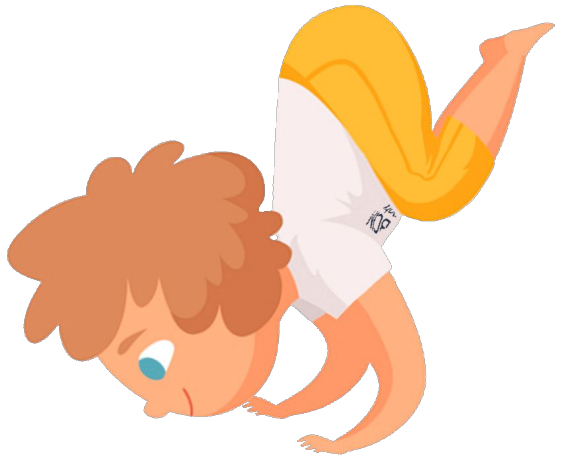

Сьогодні
10.05.2022

Закріплення вивченого матеріалу. Порівняння за довжиною

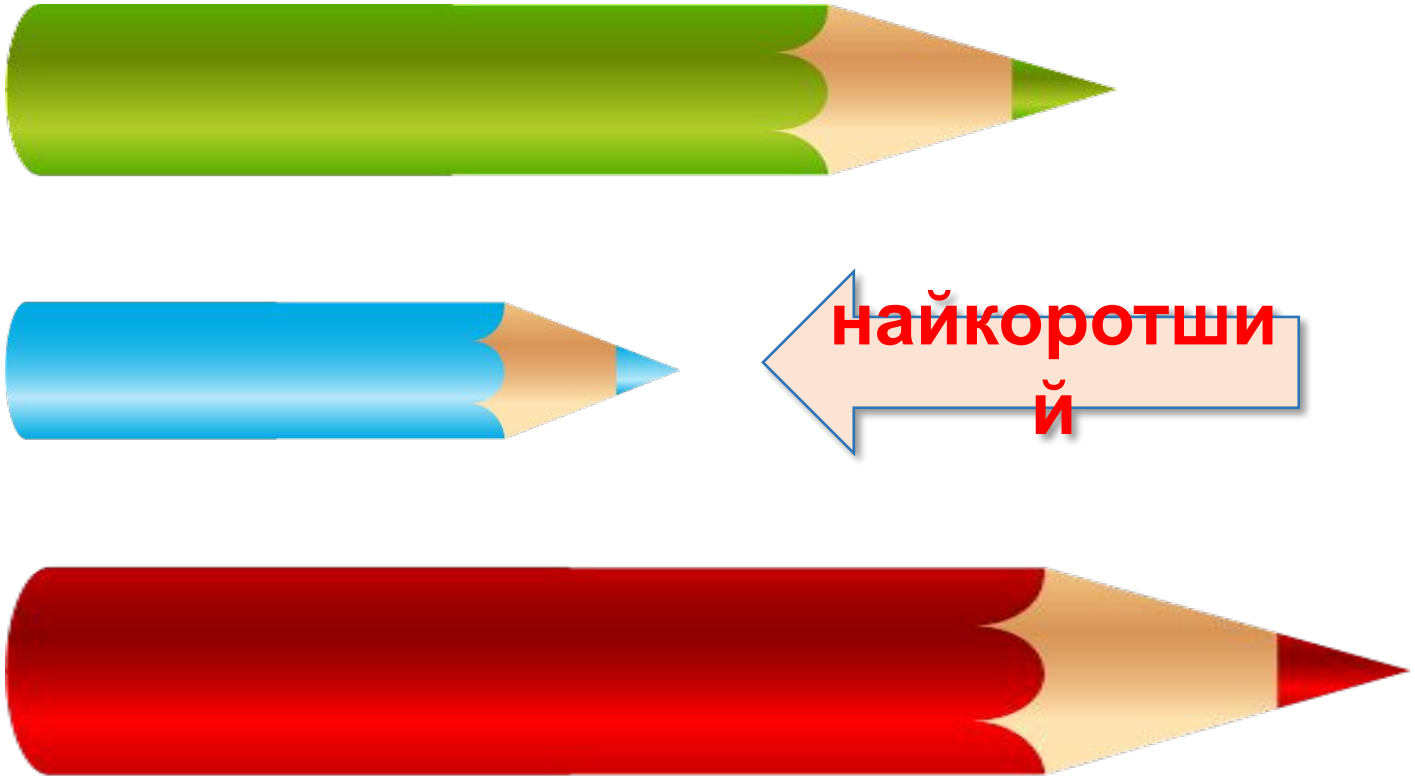

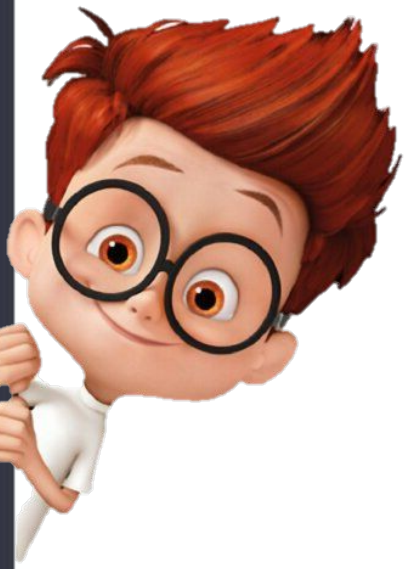

Який олівець розміщений між двома іншими?

Сьогодні
10.05.2022

Закріплення вивченого матеріалу. Порівняння за висотою

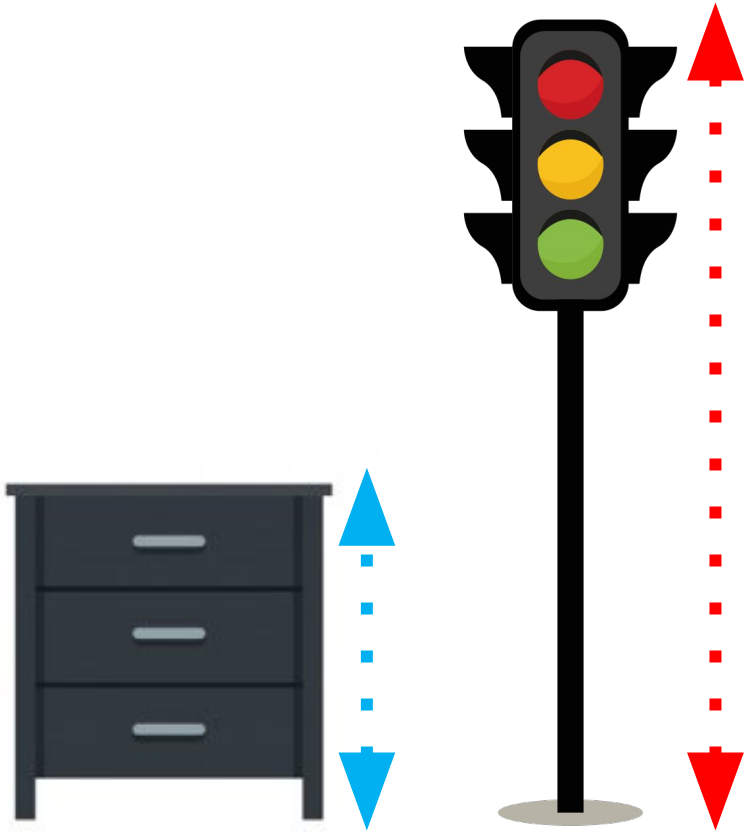

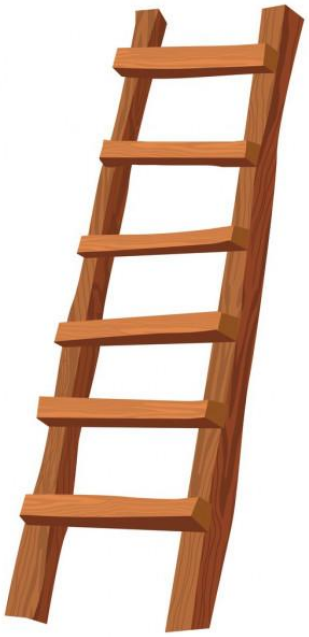

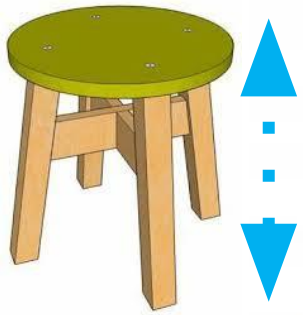

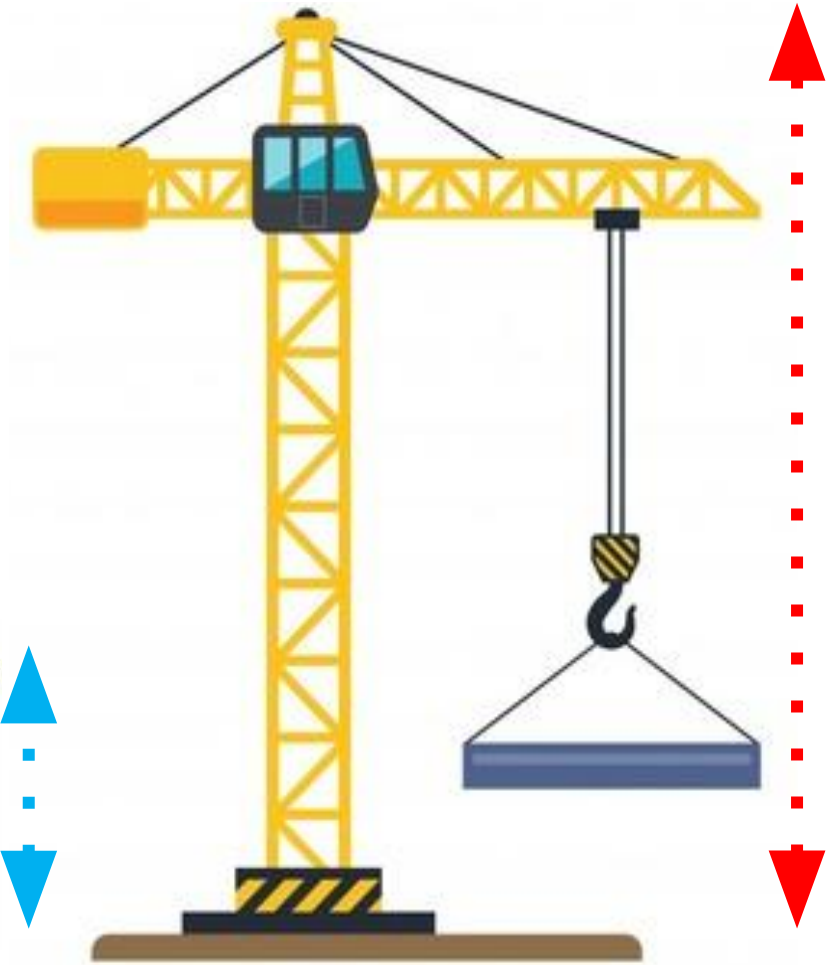

Знайди два найвищі предмета.

Знайди два найнижчі предмета.

Сьогодні
10.05.2022

Закріплення вивченого матеріалу. Порівняння за довжиною

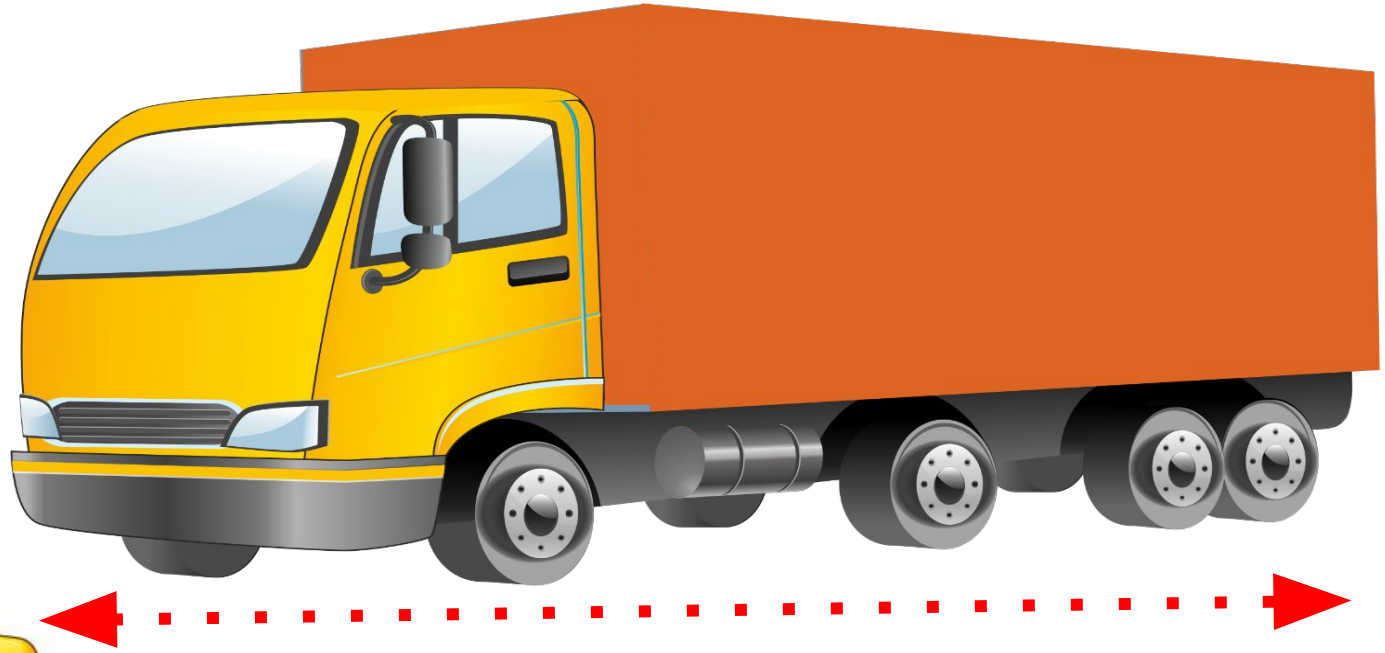

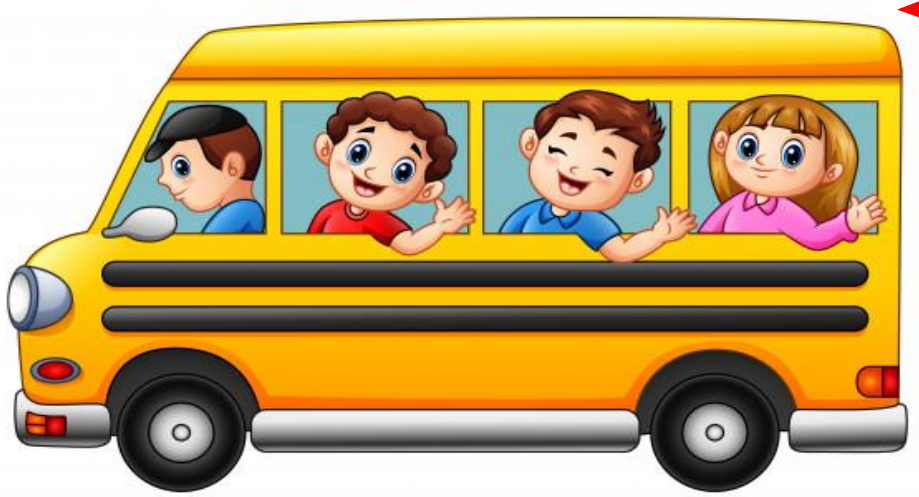

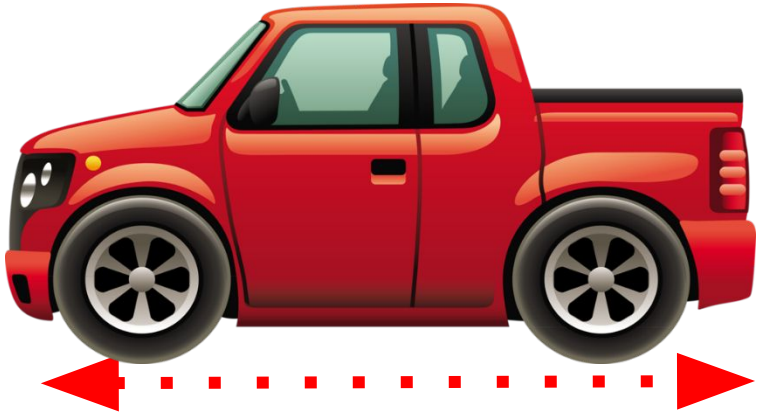

Знайди транспорт найдовший?

Знайди транспорт найкоротший?

Сьогодні
10.05.2022

Закріплення вивченого матеріалу. Порівняння за товщиною

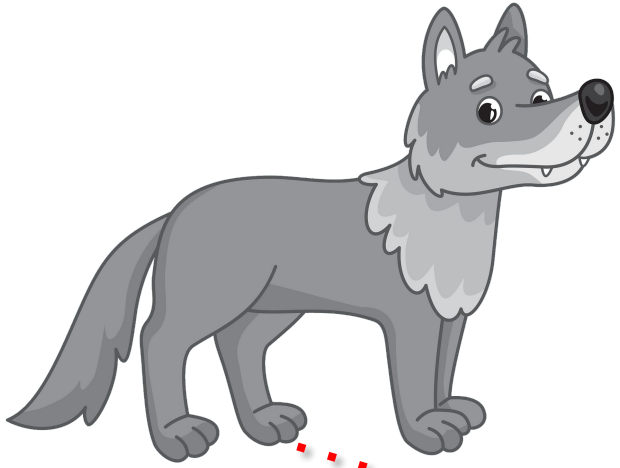

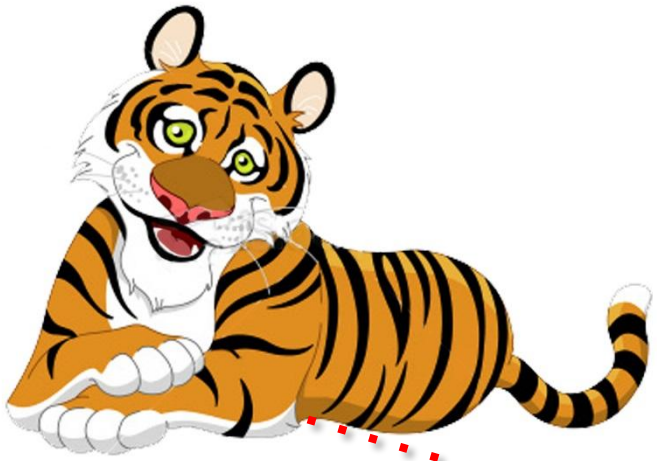

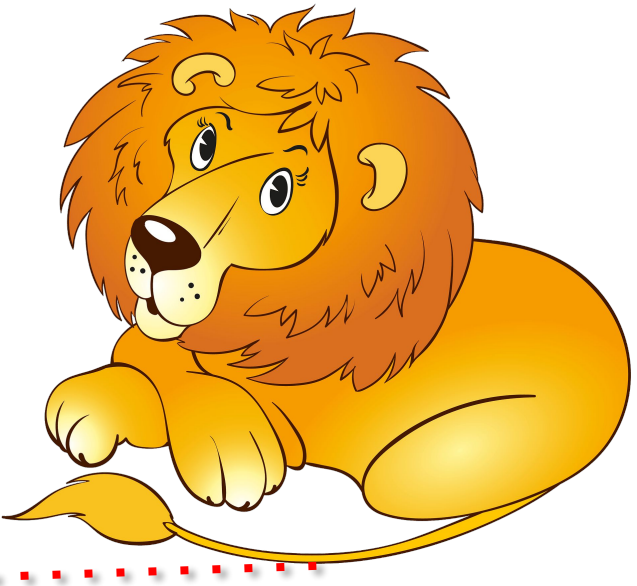

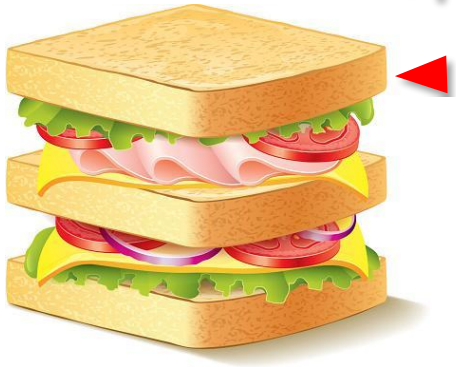

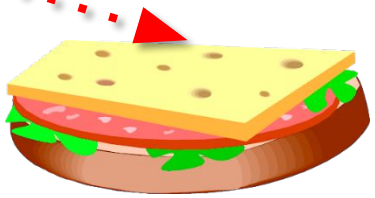

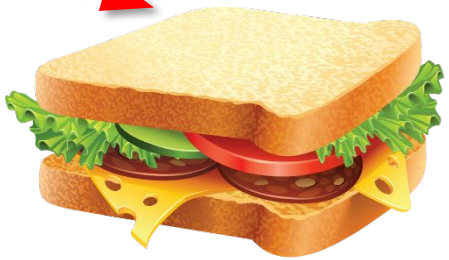

Знайди, який бутерброд приготували для кожної тварини.

Сьогодні
10.05.2022

(щоби відкрити інтерактивне завдання, натисніть на помаранчевий прямокутник)

Відкрити онлайнове інтерактивне завдання

Сьогодні
10.05.2022

Робота з конструктором «LEGO»

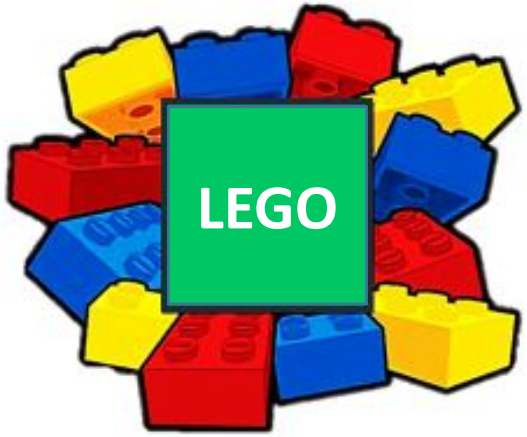

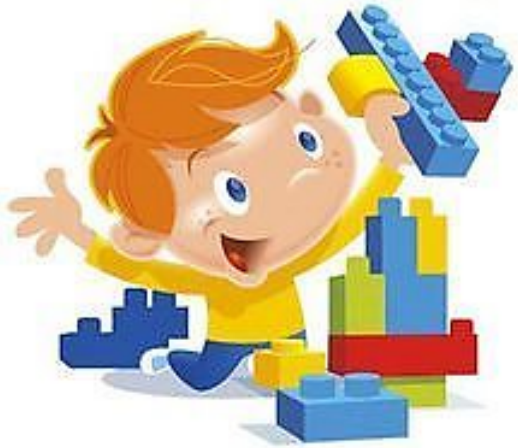

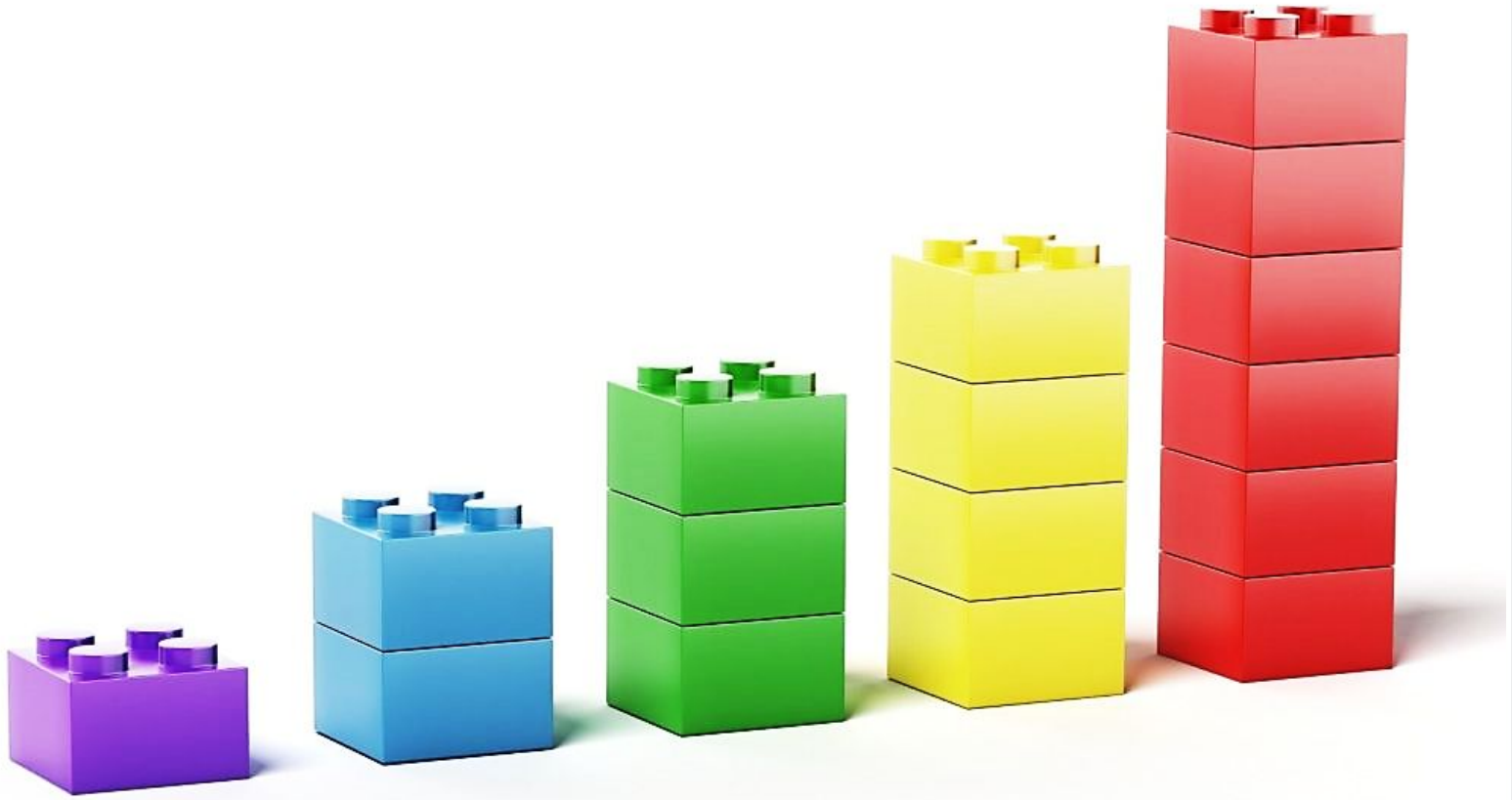

Сьогодні
10.05.2022

Рефлексія. Вправа «Пори року»

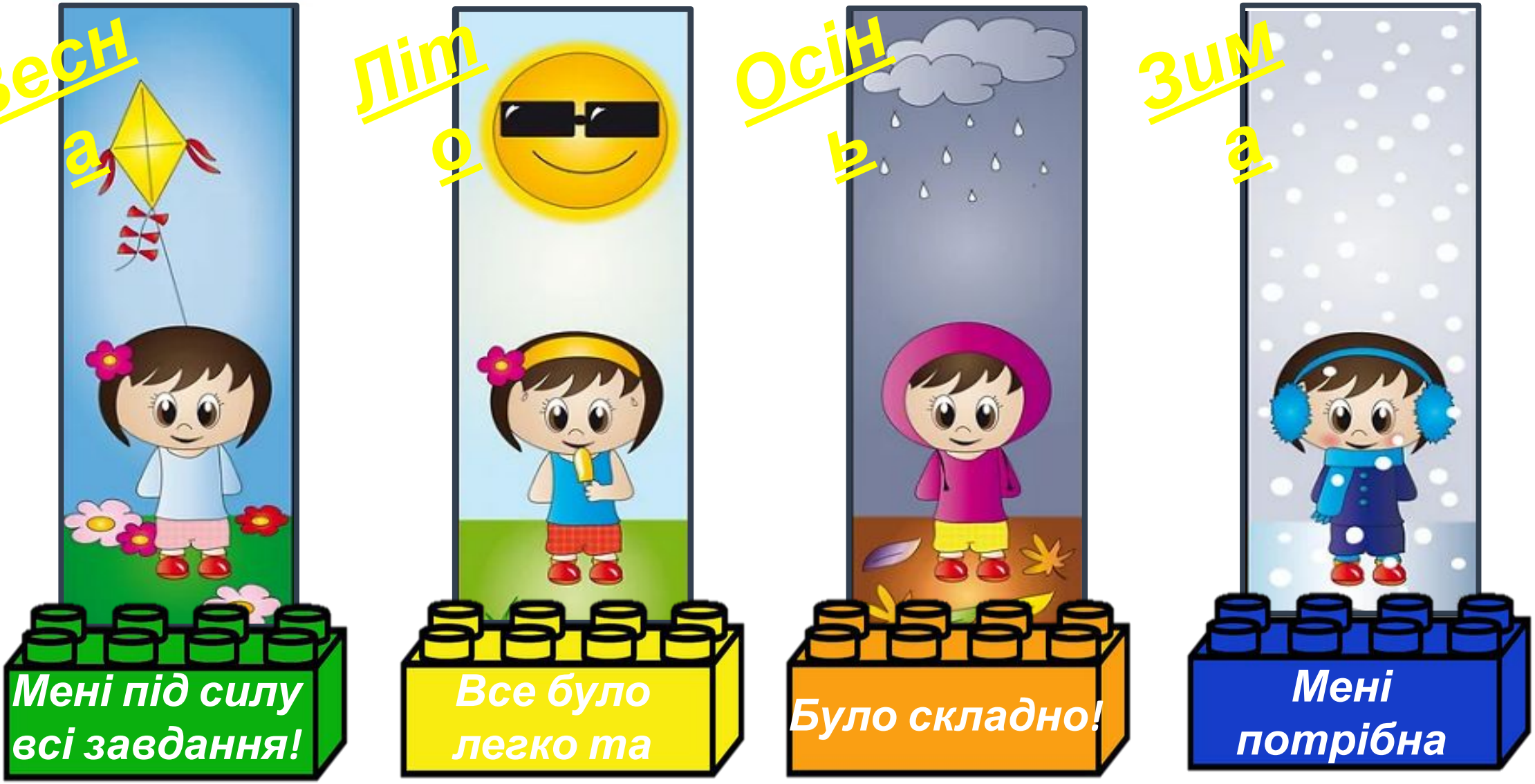