Математика

Розділ 2. Таблиці додавання та віднімання чисел

Сьогодні 17.10.2022

Урок № 23

Периметр многокутника. Розширення задачі через числове рівне

Всім.pptx
Нова українська школа

Всім.pptx
Нова українська школа

Сьогодн
17.10.2022

Організація класу

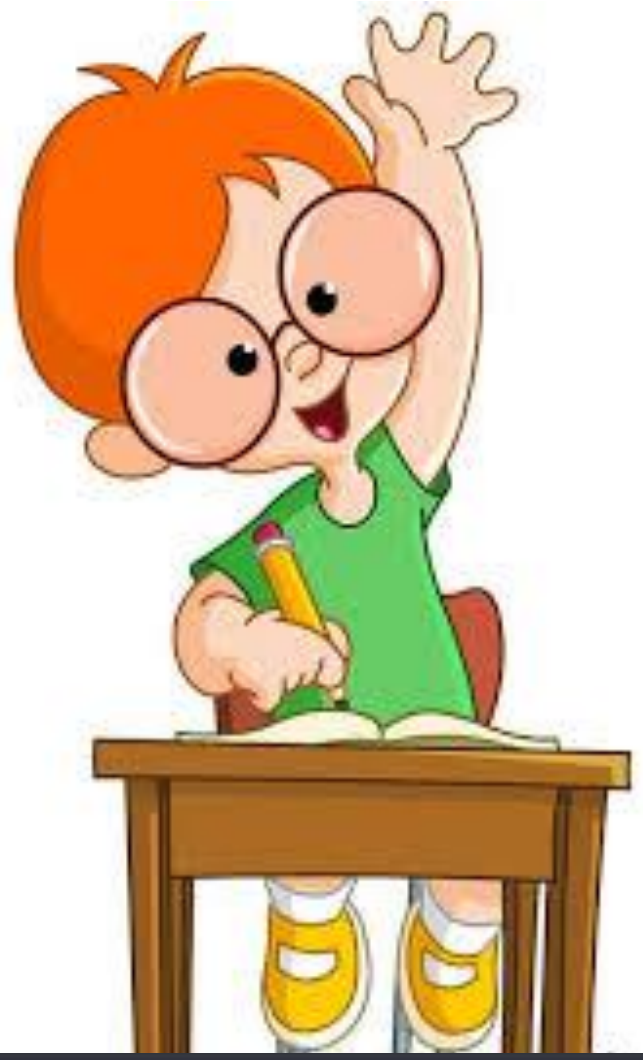

Не просто слухати, а чути.
Не просто дивитися, а бачити.
Не просто відповідати, а міркувати,
Дружно і плідно

Всім.pptx
Нова українська школа

Сьогодні
17.10.2022

Гра «Знайди зменшуване»

8

17 - 9

Всім.pptx
Нова українська школа

Сьогодні 17.10.2022

Гра «Знайди зменшуване»

1

10 - 9

Всім.pptx
Нова українська школа

Сьогодні
17.10.2022

Гра «Знайди зменшуване»

0

9 - 9

Всім.pptx
Нова українська школа

Сьогодні
17.10.2022

Гра «Знайди зменшуване»

3

12 - 9

Всім.pptx
Нова українська школа

Сьогодні
17.10.2022

Гра «Знайди зменшуване»

4

13 - 9

Всім.pptx
Нова українська школа

Сьогодні
17.10.2022

Гра «Знайди доданок»

18

9 + 9

Всім.pptx
Нова українська школа

Сьогодні
17.10.2022

Гра «Знайди доданок»

15

6 + 9

Всім.pptx
Нова українська школа

Сьогодні
17.10.2022

Гра «Знайди доданок»

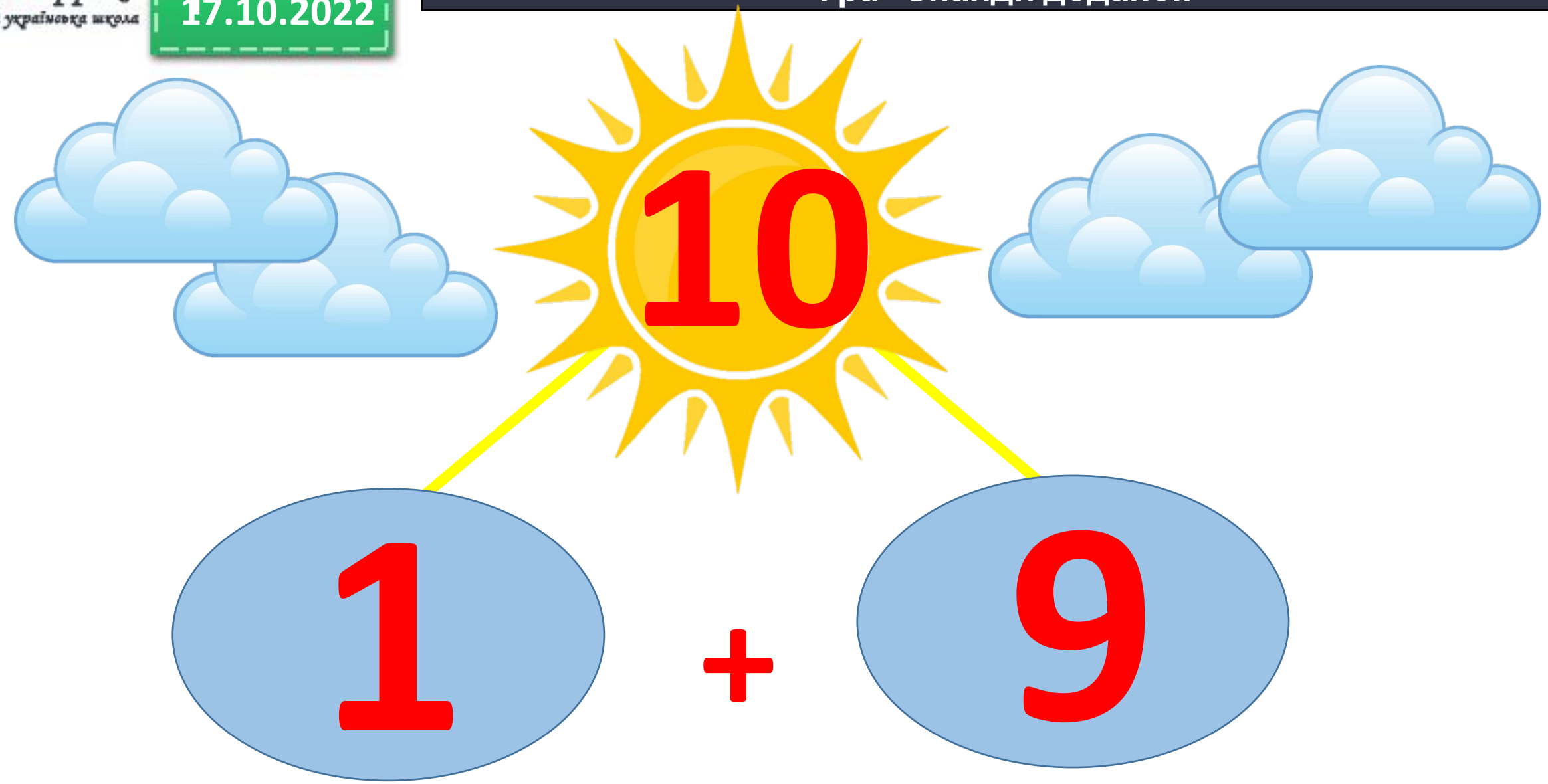

Всім.pptx
Нова українська школа

Сьогодн
17.10.2022

Каліграфічна хвилинка

18 жовтня

Класна робота

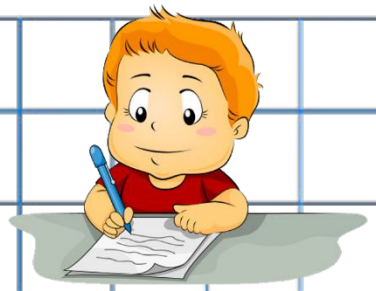

10 10 10 10 10 10 10 10

Всім.pptx
Нова українська школа

Сьогодні
17.10.2022

Робота із підручником «Математика» Г.Лишенко, с. 30 - 31

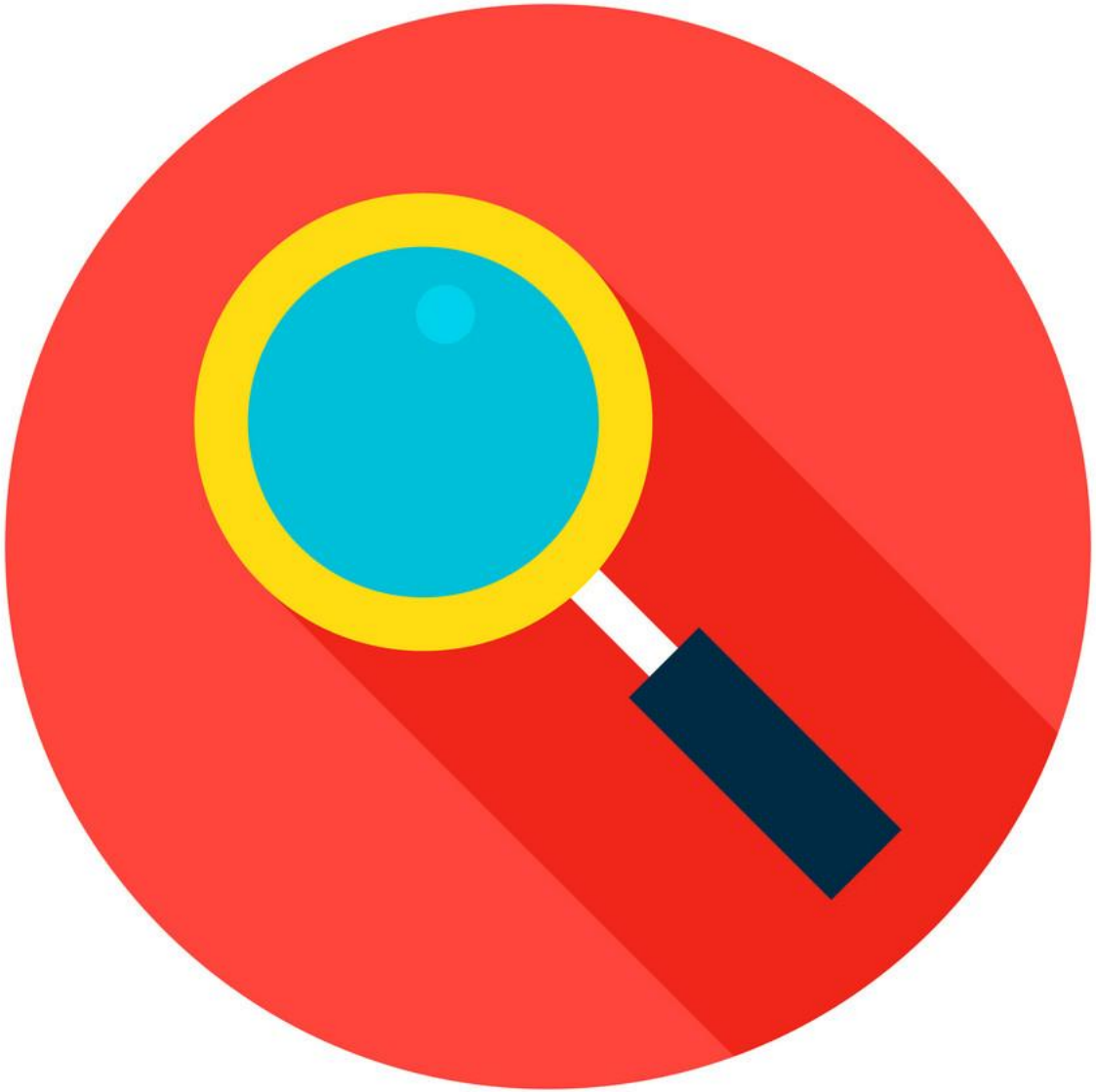

Всім.pptx
Нова українська школа

Сьогодн
17.10.2022

Гра «Хто швидше?»

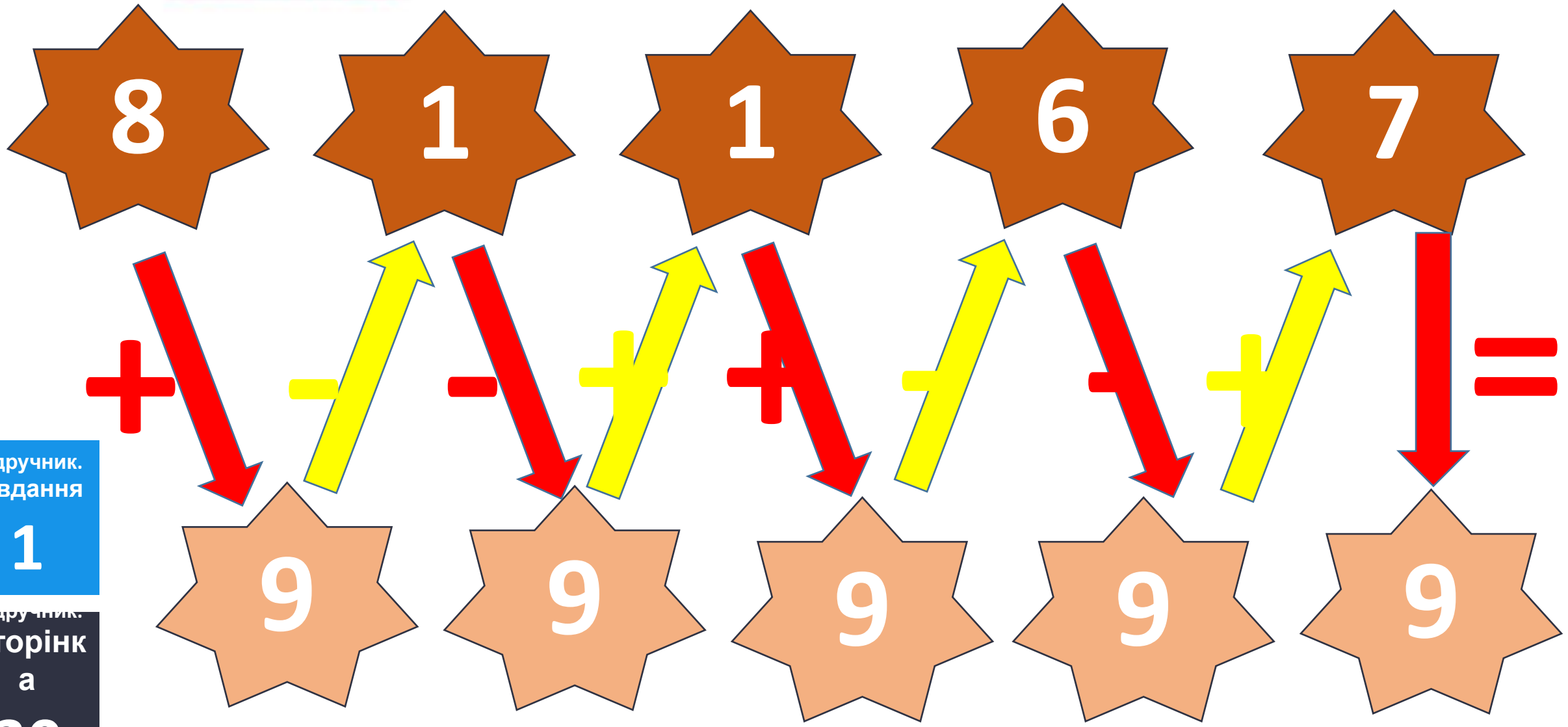

Підручник.
завдання
1

Підручник.
Сторінка
30

Всім.pptx
Нова українська школа

Сьогодн
17.10.2022

Яка довжина ламаної?

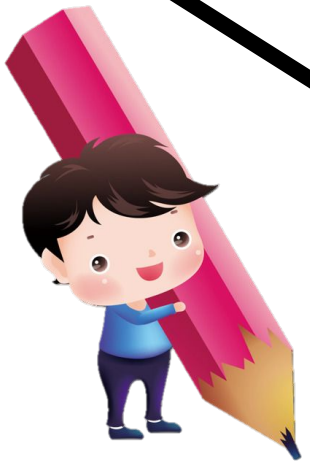

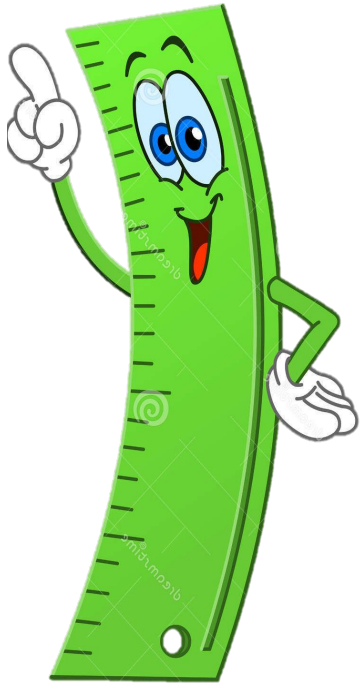

Підручник.
Завдання
2

4	+	9	+	2	=	15

см

Підручник.
Сторінка
30

Всім.pptx
Нова українська школа

Сьогодні
17.10.2022

Знайди суму довжин сторін чотирикутника

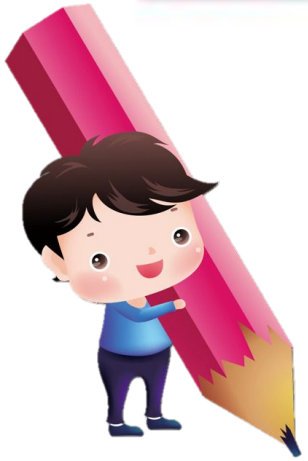

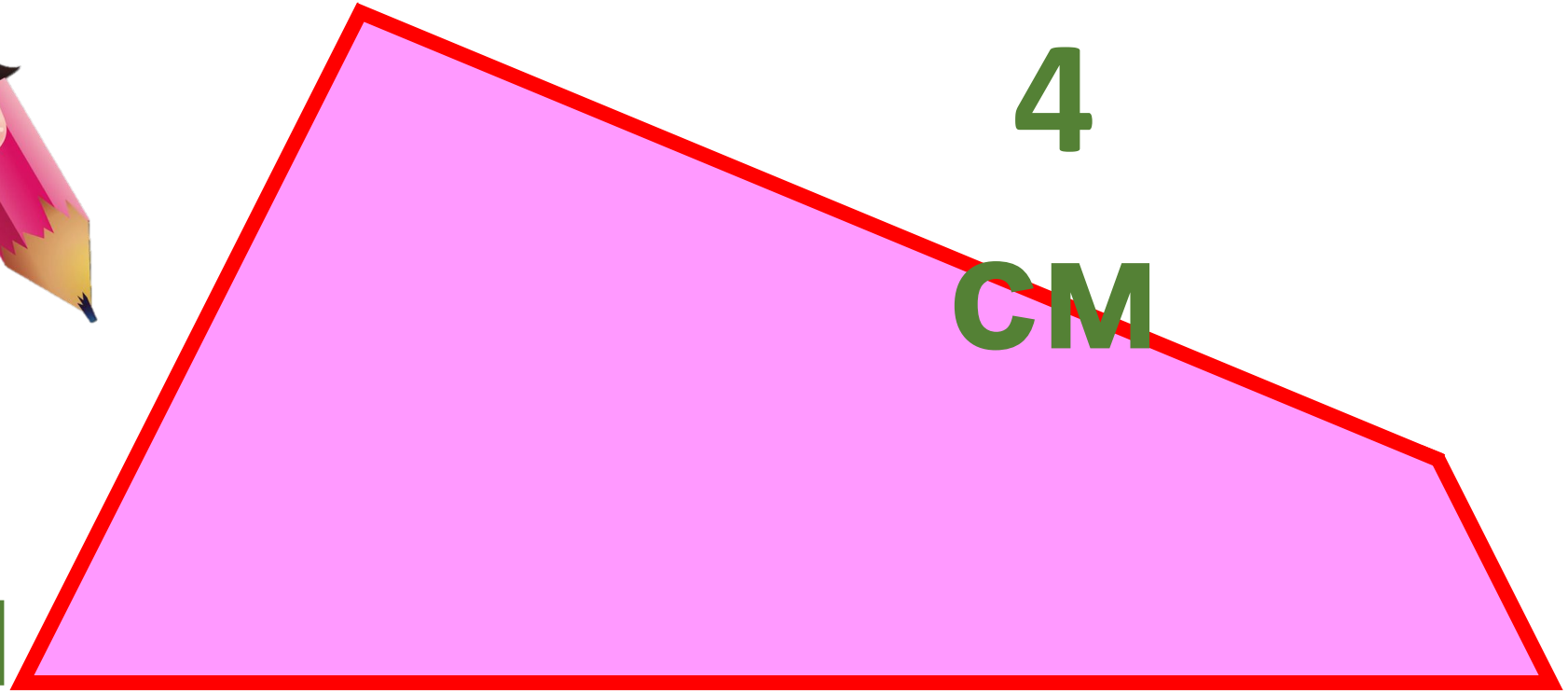

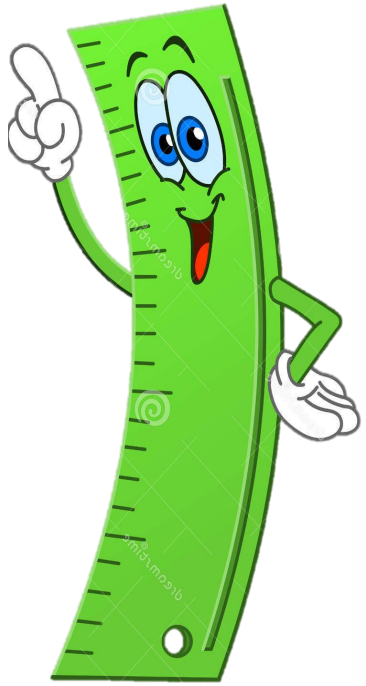

Підручник.
Завдання
3

Підручник.
Сторінка
30

Всім.pptx
Нова українська школа

Сьогодні
17.10.2022

Знайди суму довжин сторін чотирикутника

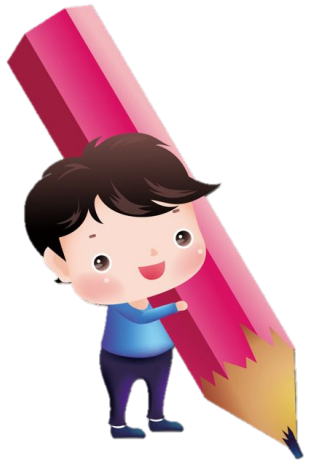

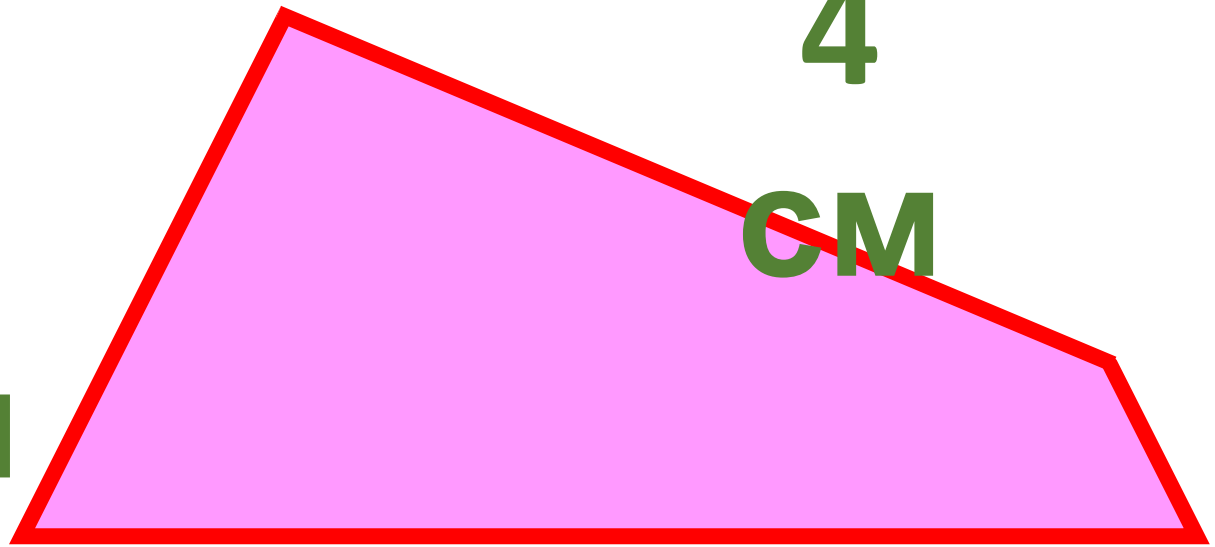

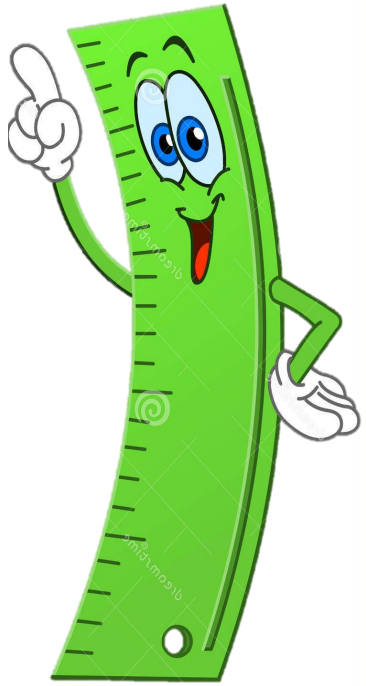

Підручник. Завдання
3

Підручник. Сторінка
30

1	+	4	+	2	+	5	=	12 см

Всім.pptx
Нова українська школа

Сьогодн
17.10.2022

Запам'ятай

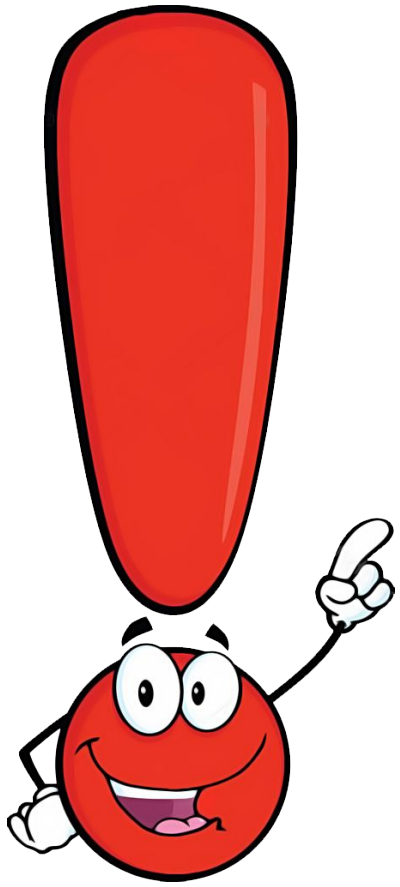

Сума довжин усіх сторін многокутника – це *периметр*

Підручник:
Сторінка
30

Всім.pptx
Нова українська школа

Сьогодні
17.10.2022

Знайди периметр трикутника

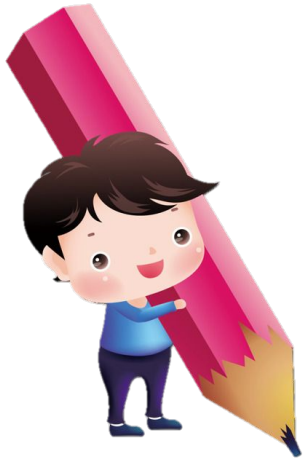

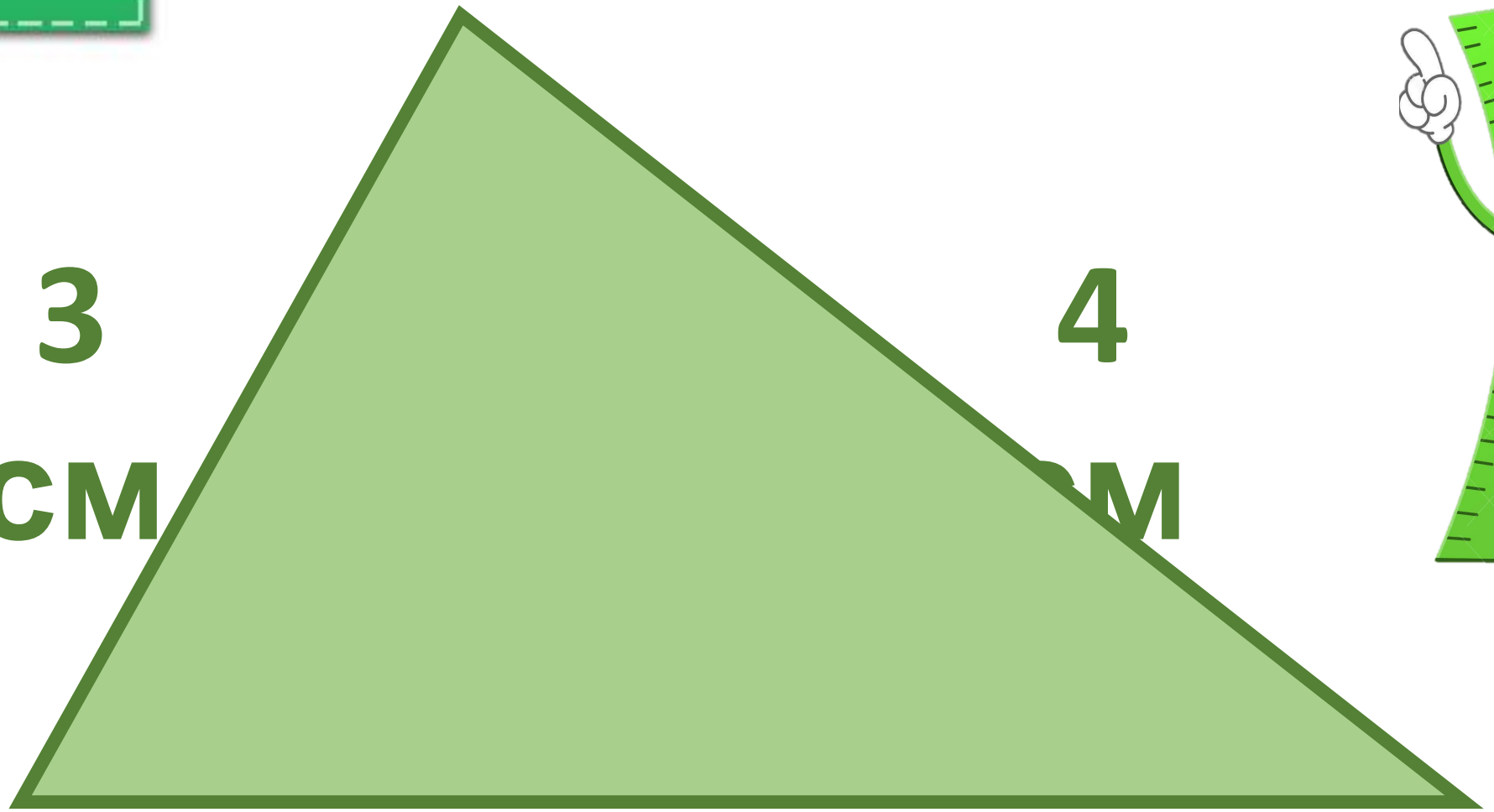

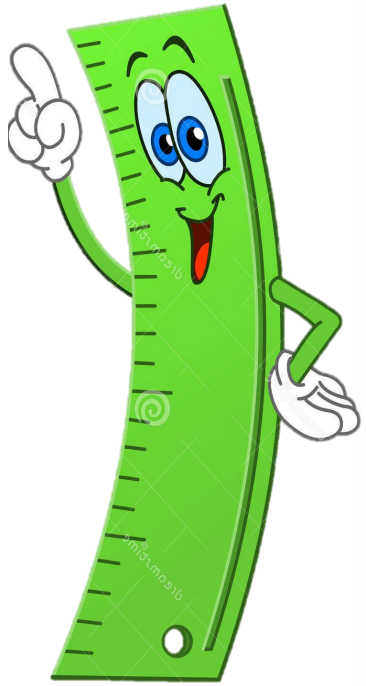

Підручник.
Завдання
3

Підручник.
Сторінка
30

Всім.pptx
Нова українська школа

Сьогодн
17.10.2022

Знайди периметр трикутника

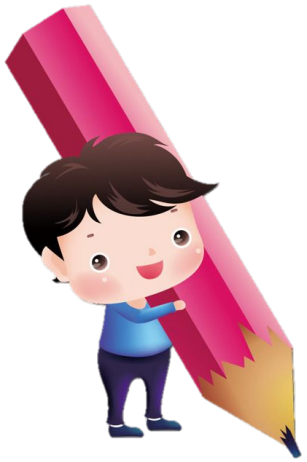

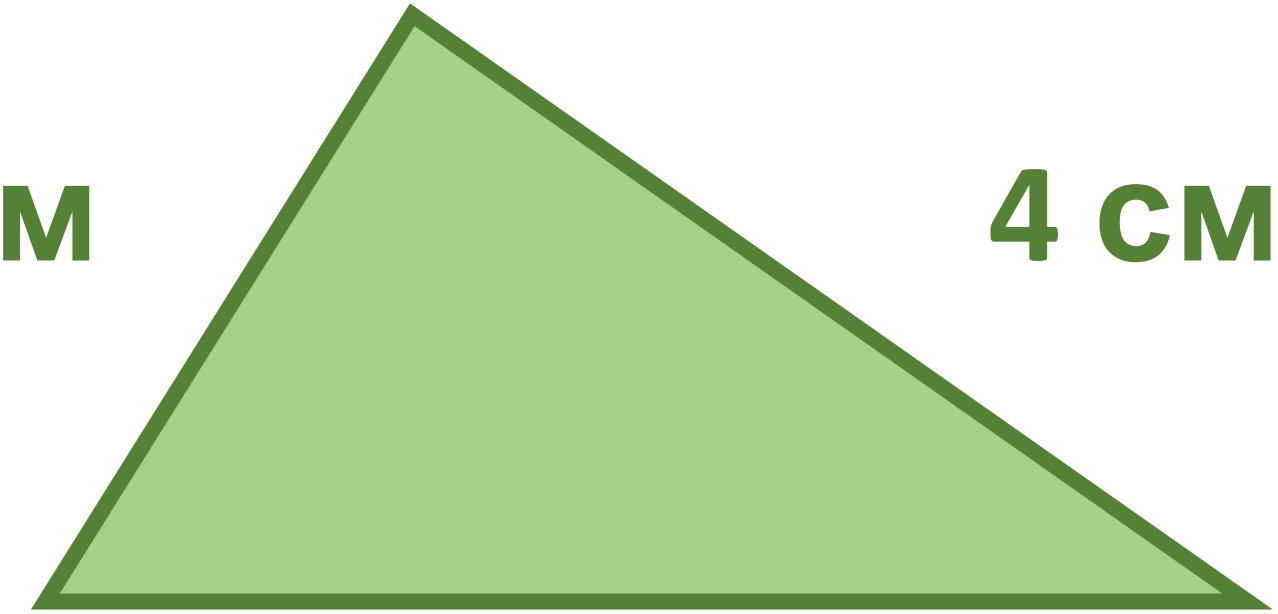

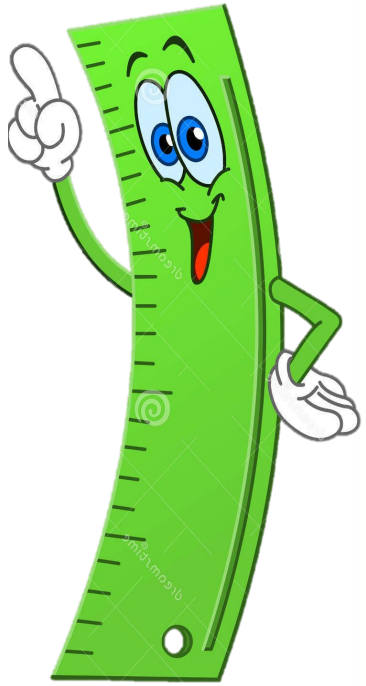

Підручник.
Завдання
3

Підручник.
Сторінка
30

5	+	4	+	3	=	12 см

Всім.pptx
Нова українська школа

Сьогодн
17.10.2022

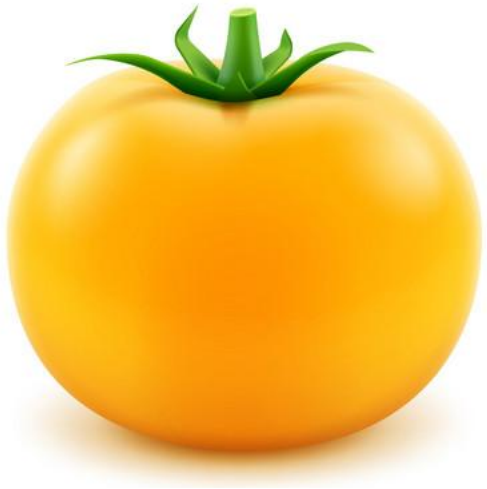

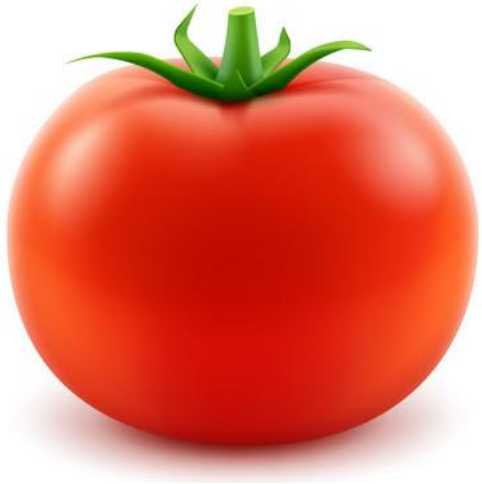

Прочитай задачу

З грядки **принесли 10** червоних і жовтих помідорів. За обідом **з'їли 5** помідорів. Скільки помідорів **залишилося** після

Підручник. задача
4

Підручник. Сторінка
31

Всім.pptx
Нова українська школа

Сьогодні
17.10.2022

Пояснення задачі

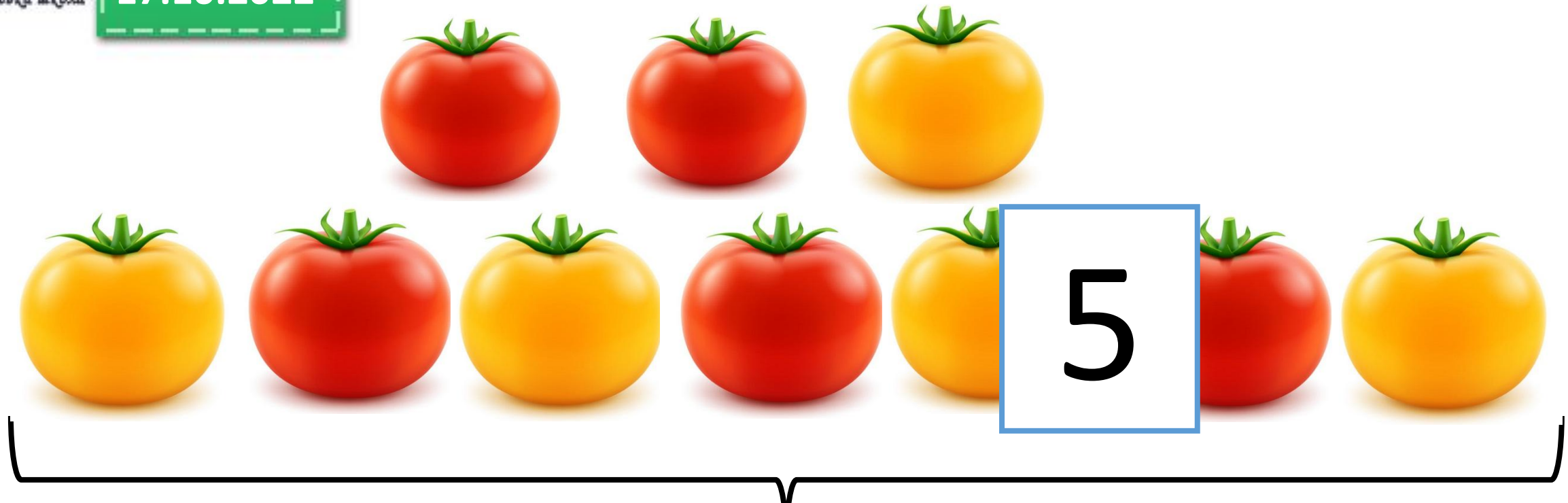

10

Підручник. задача
4

Підручник. Сторінка
31

Всім.pptx
Нова українська школа

Сьогодн
і 7.10.2022

Розглянь схему

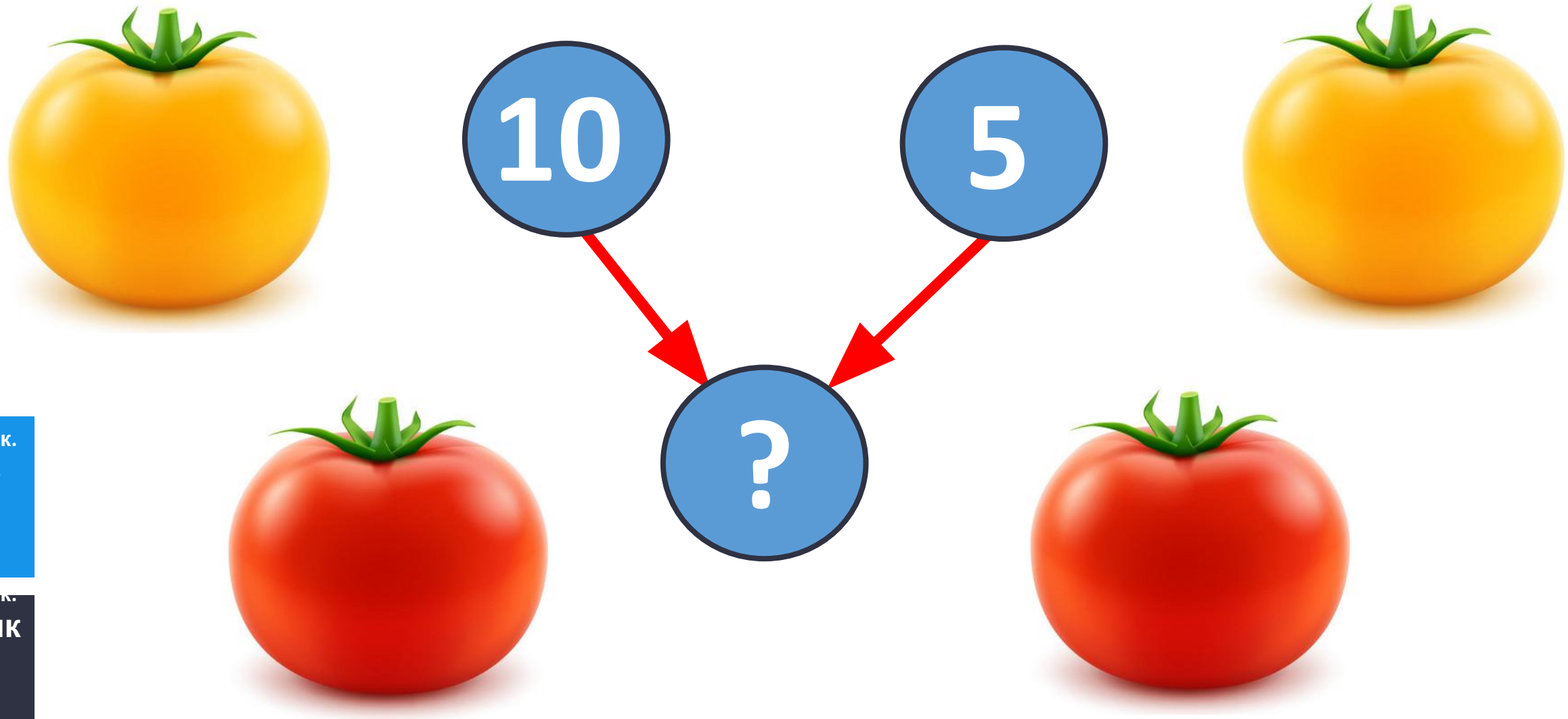

Підручник.
задача
4

Підручник.
Сторінка
31

Всім.pptx
Нова українська школа

Сьогодні
17.10.2022

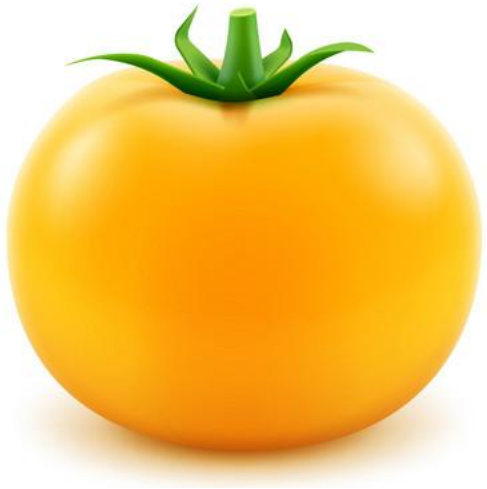

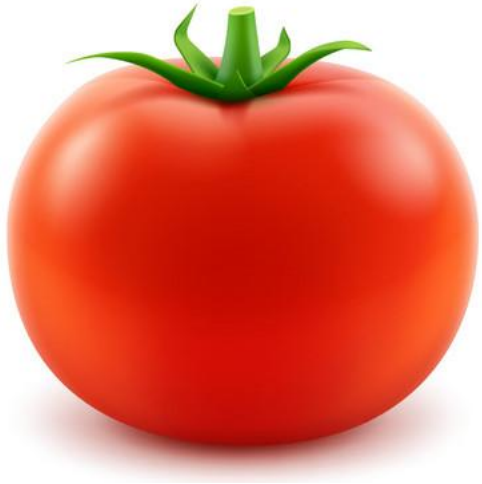

Замінимо в умові число 5 словами 3 червоних і 2 жовтих. Прочитай нову задачу

З грядки принесли 10 червоних і жовтих помідорів. За обідом з'їли 3 червоних і 2 жовтих помідори. Скільки помідорів залишилося після обіду?

Підручник. задача
4

Підручник. Сторінка
31

Всім.pptx
Нова українська школа

Сьогодн
17.10.2022

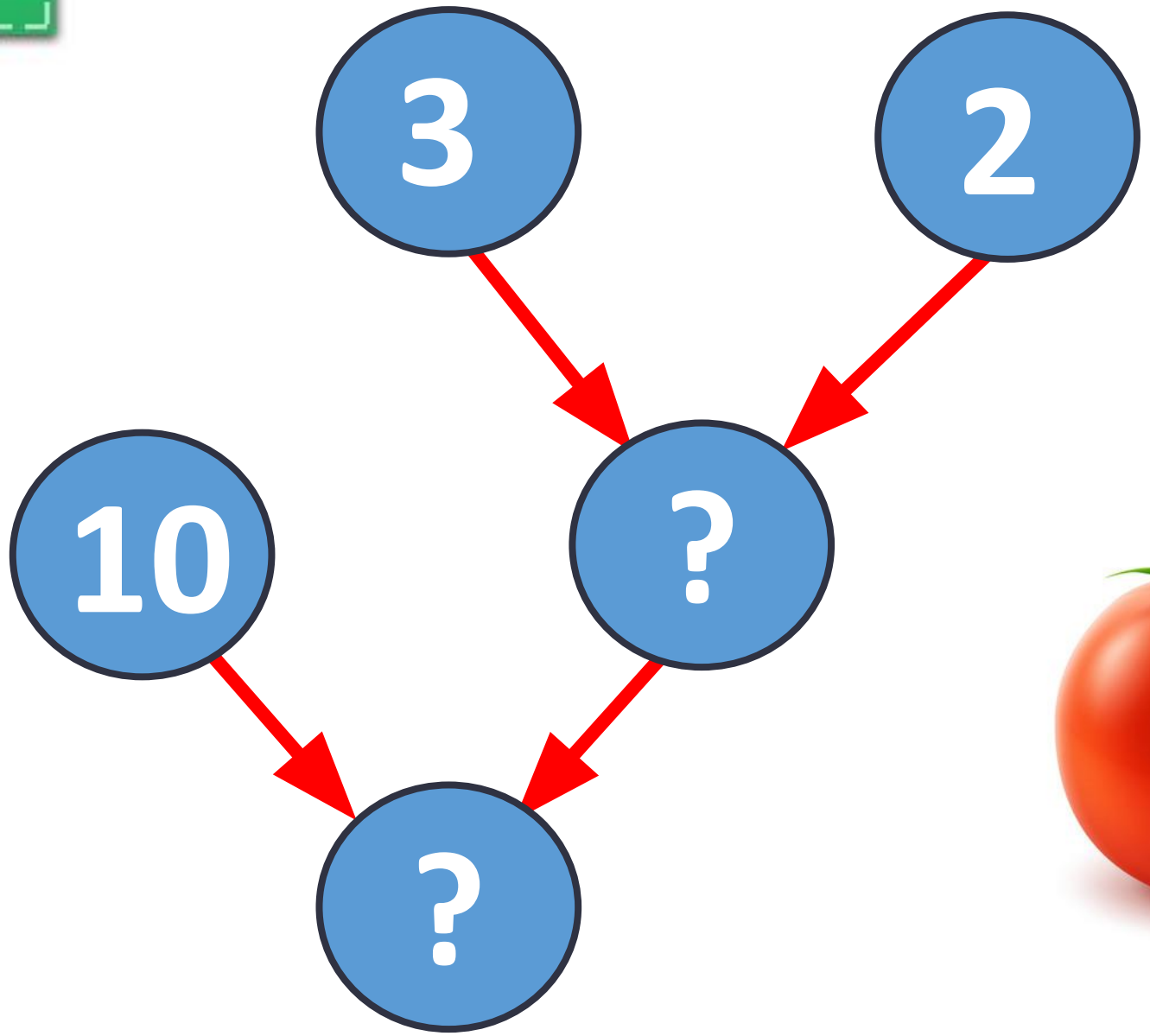

Що змінилося у другій схемі, у розв'язанні?
З яких простих задач складено другу задачу?

Підручник.
задача
4

Підручник.
Сторінка
31

Всім.pptx
Нова українська школа

Сьогодні
17.10.2022

Розв'язання

Задача 4

1) 3 + 2 = 5 (п.) - з'їли;

2) 10 − 5 = 5 (п.)

Відповідь: 5 помідорів залишилося після обіду.

Підручник. задача
4

Підручник. Сторінка
31

Всім.pptx
Нова українська школа

Сьогодні
17.10.2022

Домашні тренувальні вправи.

Опрацювати

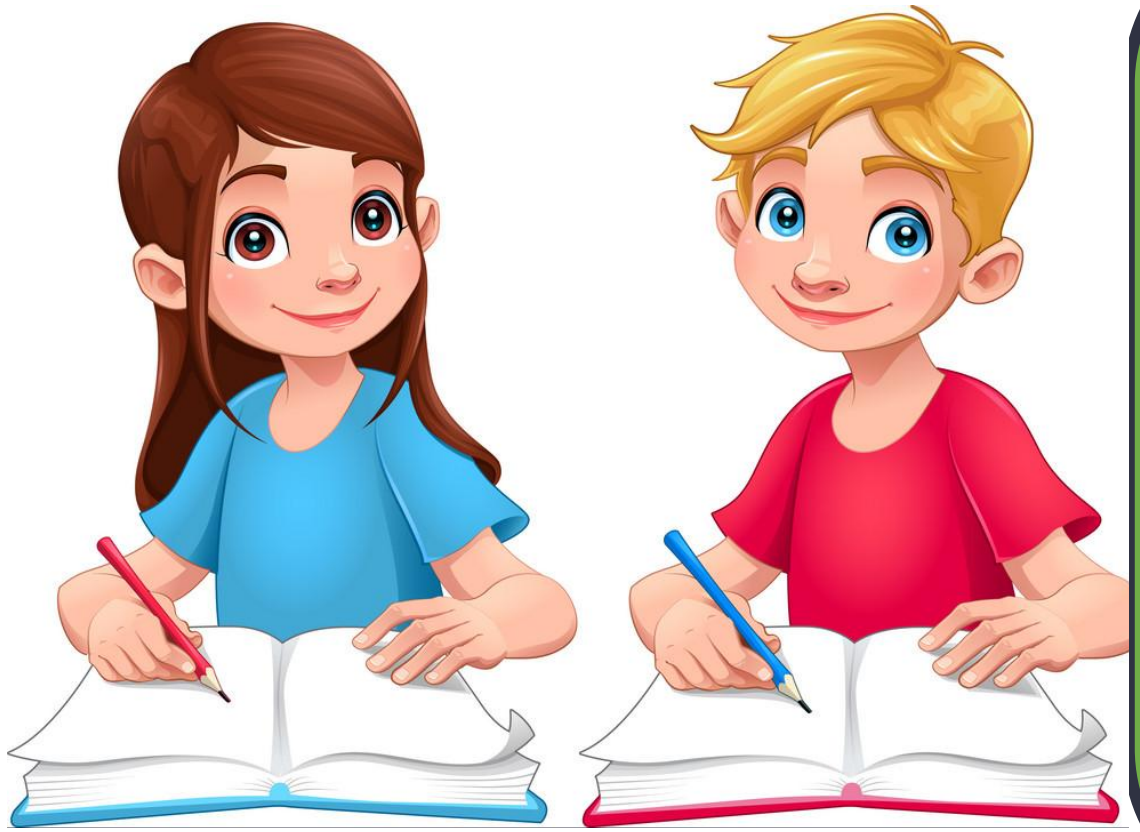

і

завдання 7, задачу 6 на сторінці 31

Всім.pptx
Нова українська школа

Сьогодні
17.10.2022

Рефлексія. Оберіть відповідну цеглинку лего.

На уроці мені дуже сподобалось.

На уроці мені сподобалось.

На уроці мені не сподобалось.

Всім.pptx
Нова українська школа

Сьогодні
17.10.2022

Рефлексія. Створимо пірамідку нашого настрою.

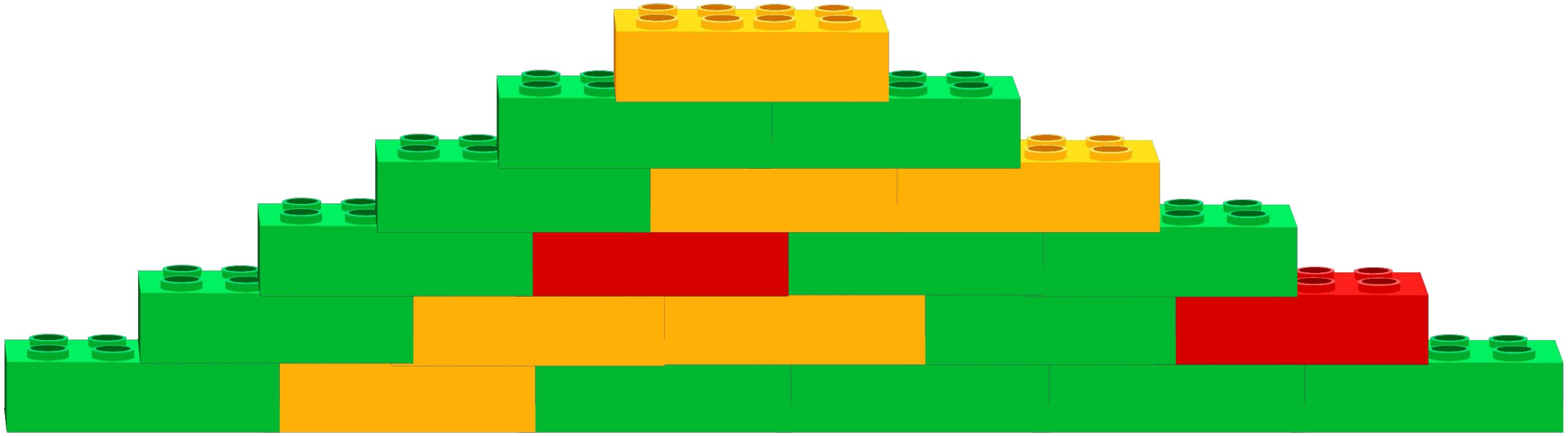