ПЕРСИДСКАЯ ДЕРЖАВА «ЦАРЯ ЦАРЕЙ»

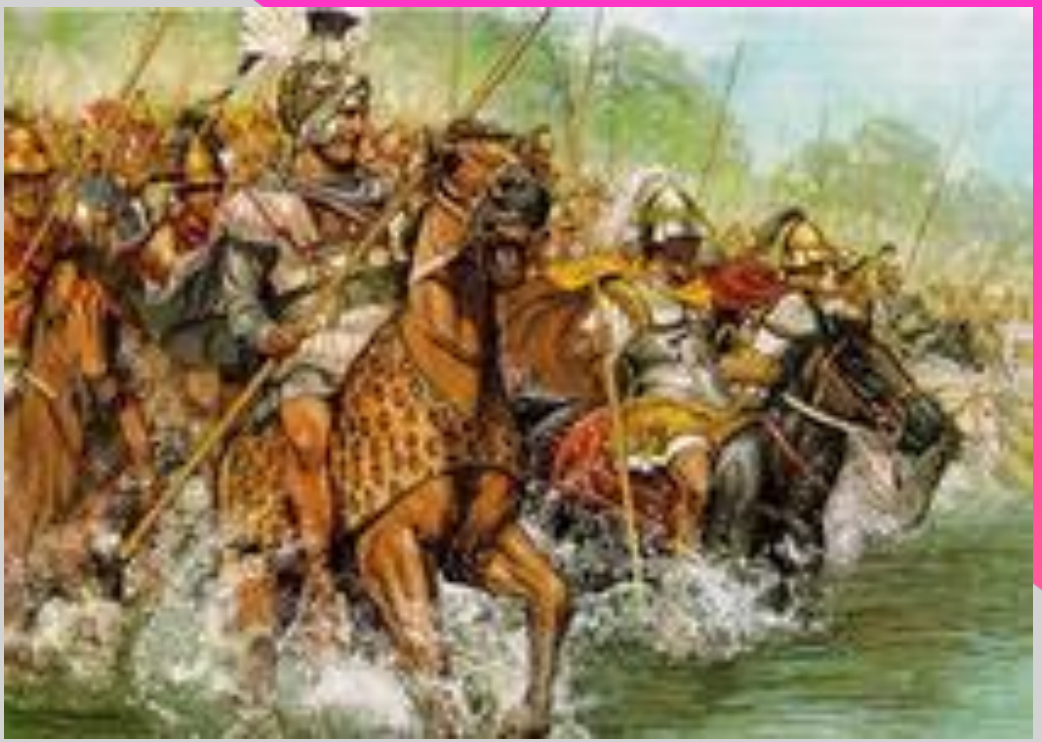

г. Санкт-Петербург
ГБУ школы № 519
ученицы 5-б класса
Анастасии Поморцевой

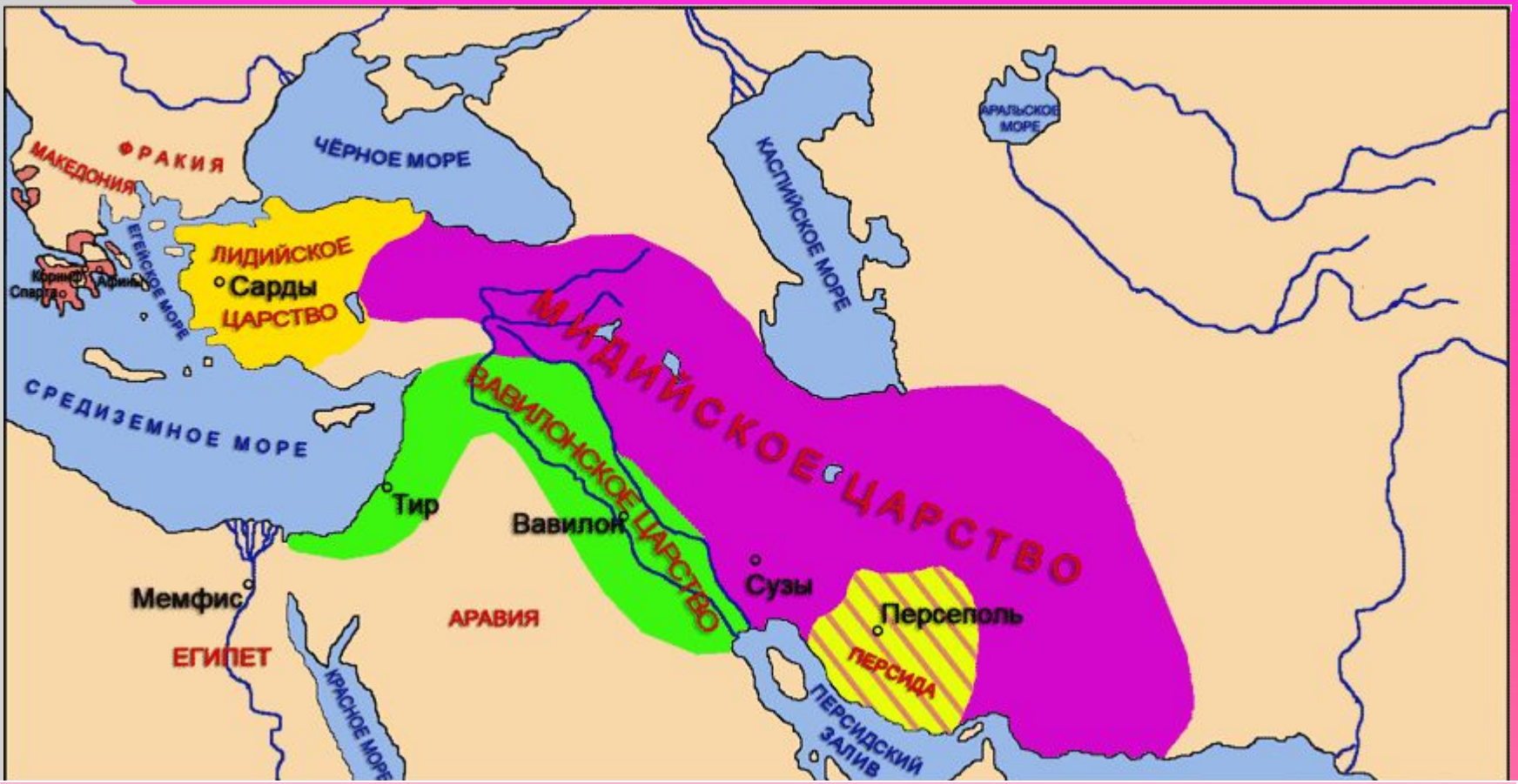

Задание: ***определите географическое местоположение трёх крупнейших государств Западной Азии в начале VI в. до н.э.***

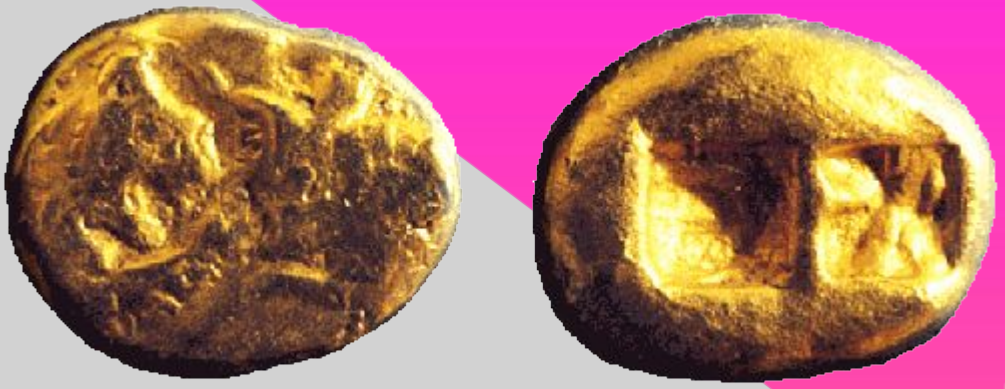

Лидийская монета

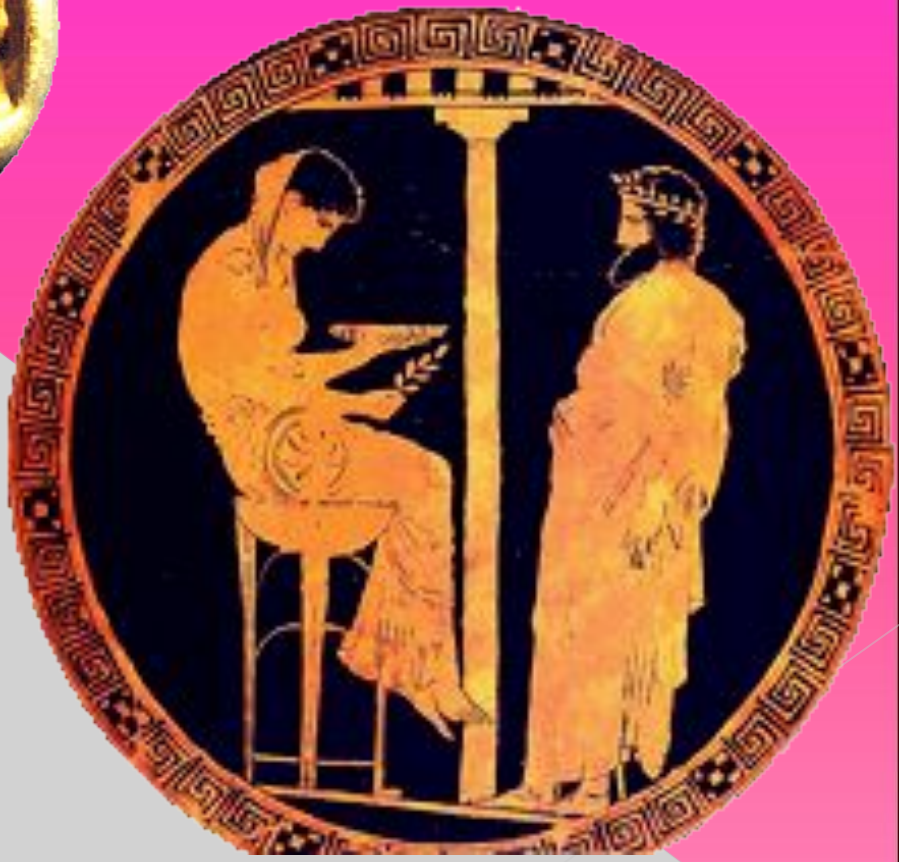

Царь Крез и дельфийский оракул

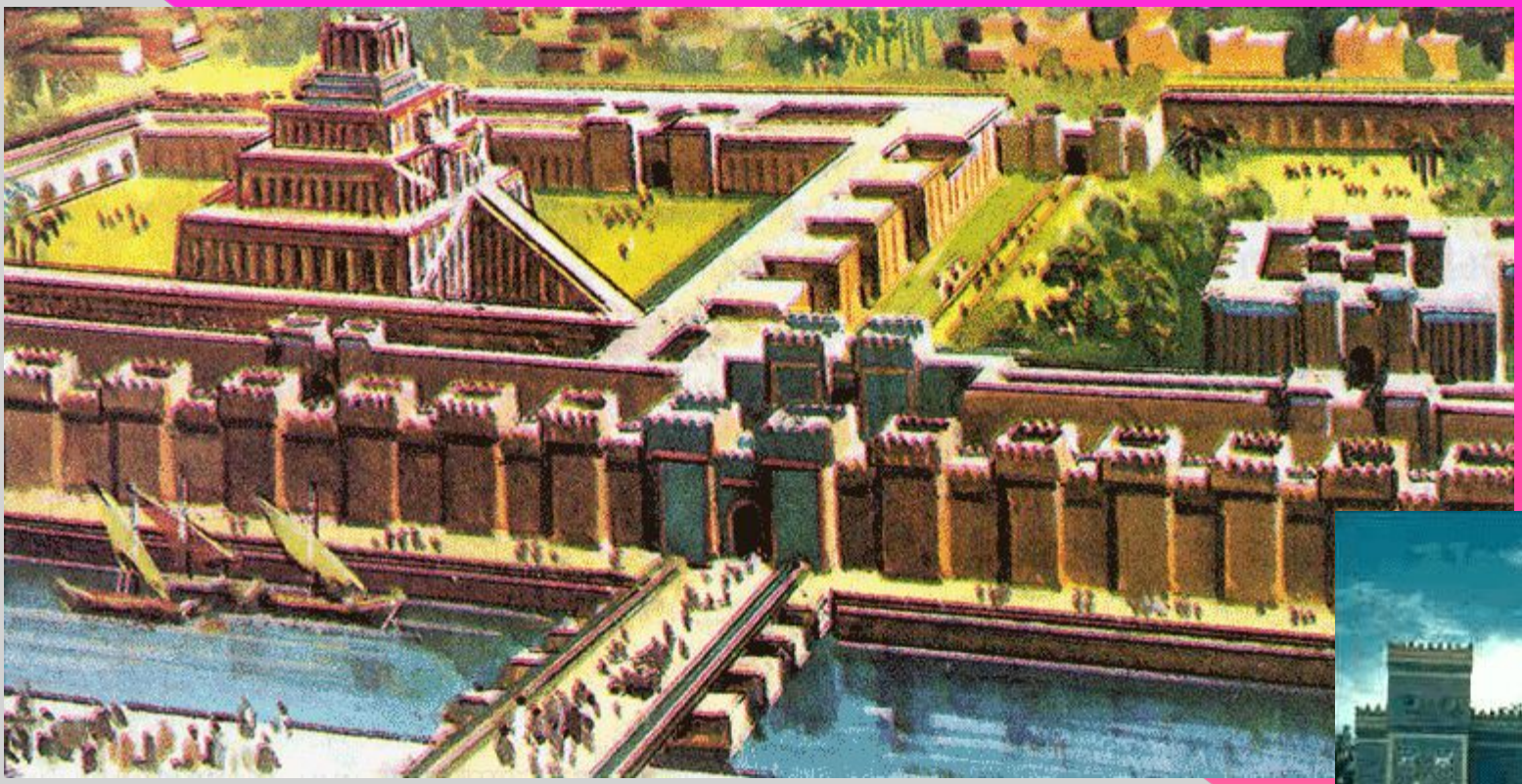

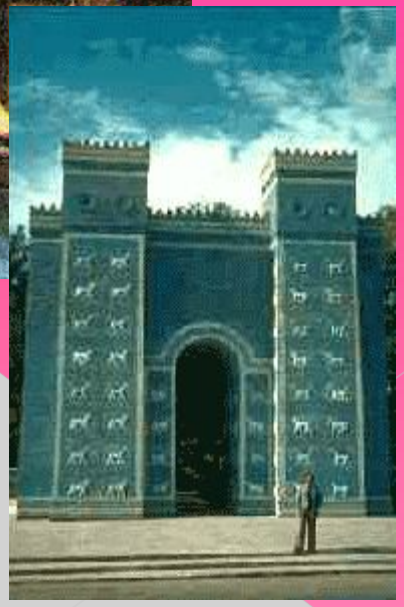

Ворота Иштар и храм Мардука в Вавилоне

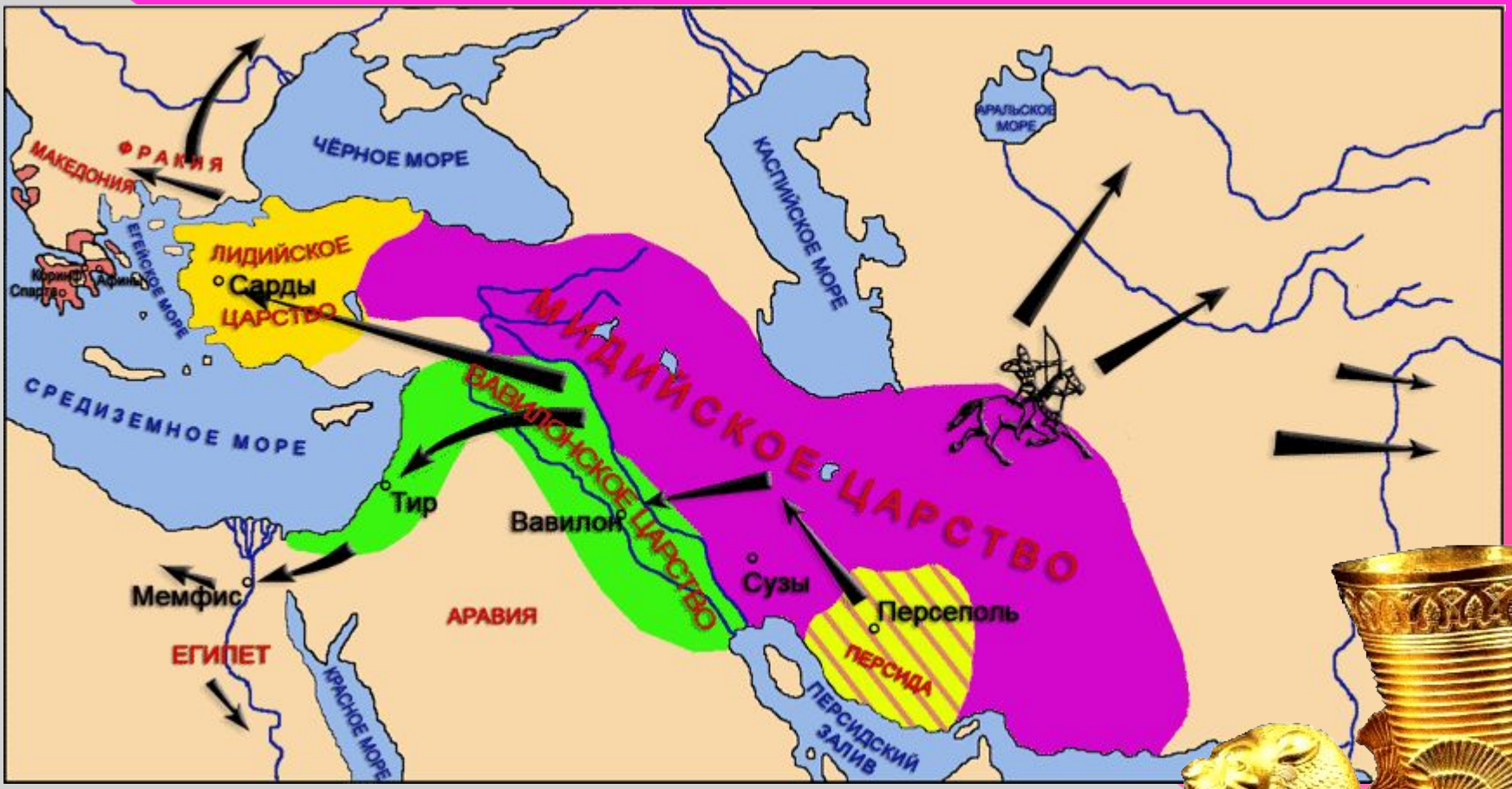

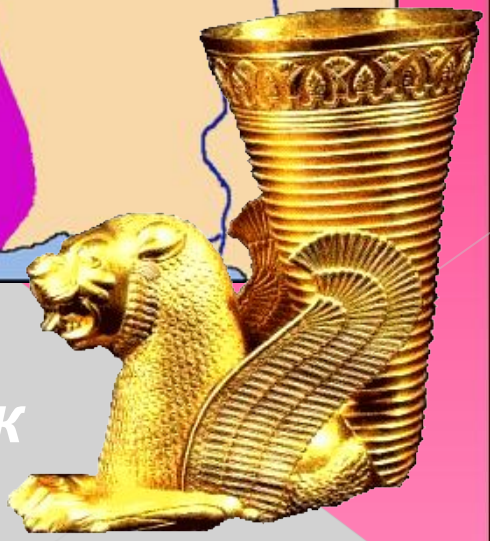

Персидский золотой кубок

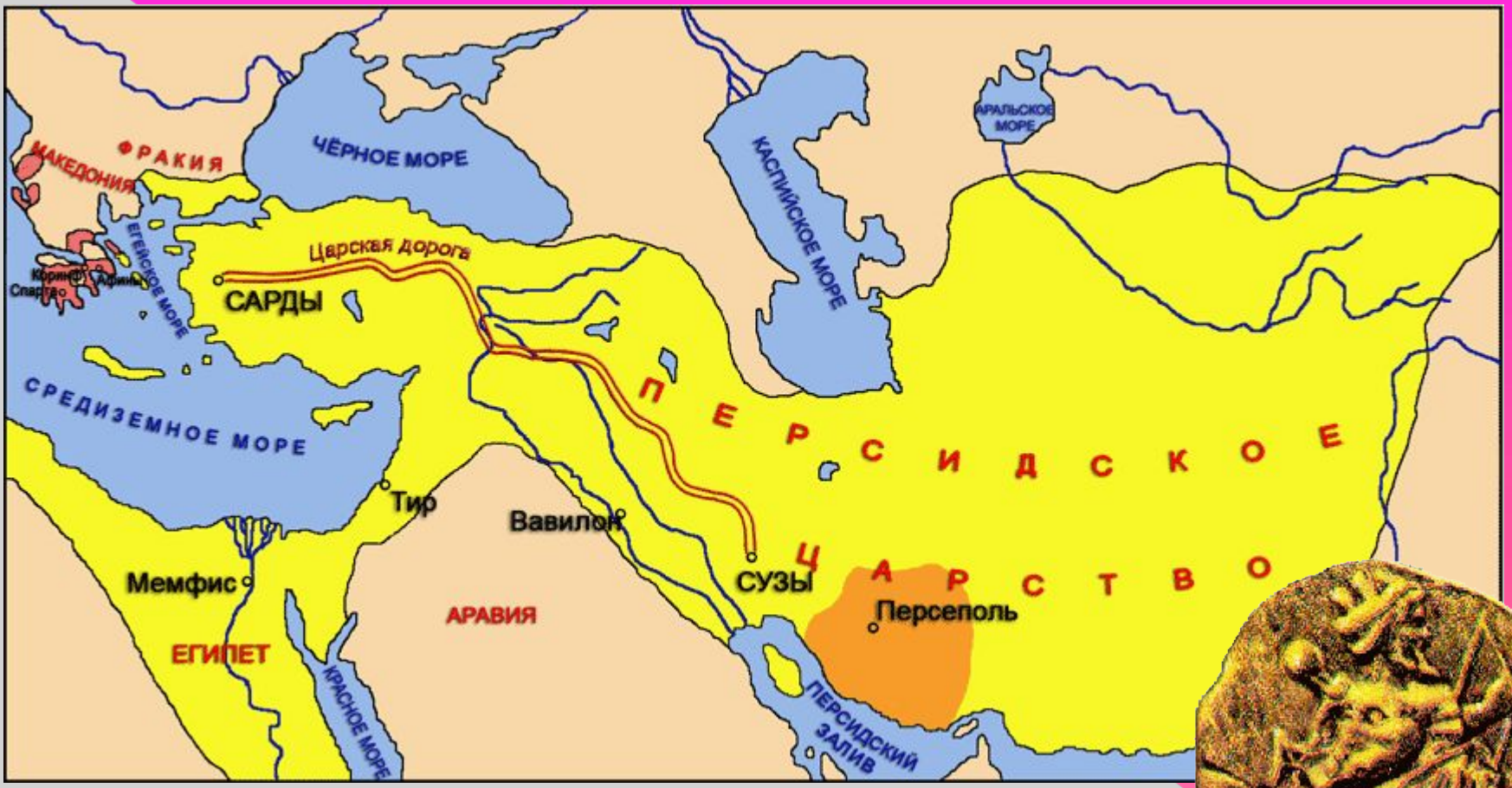

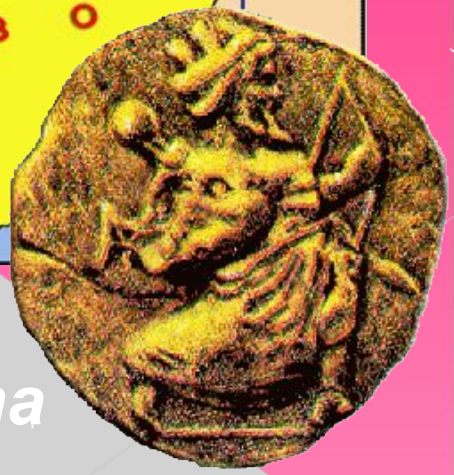

Персидская золотая монета

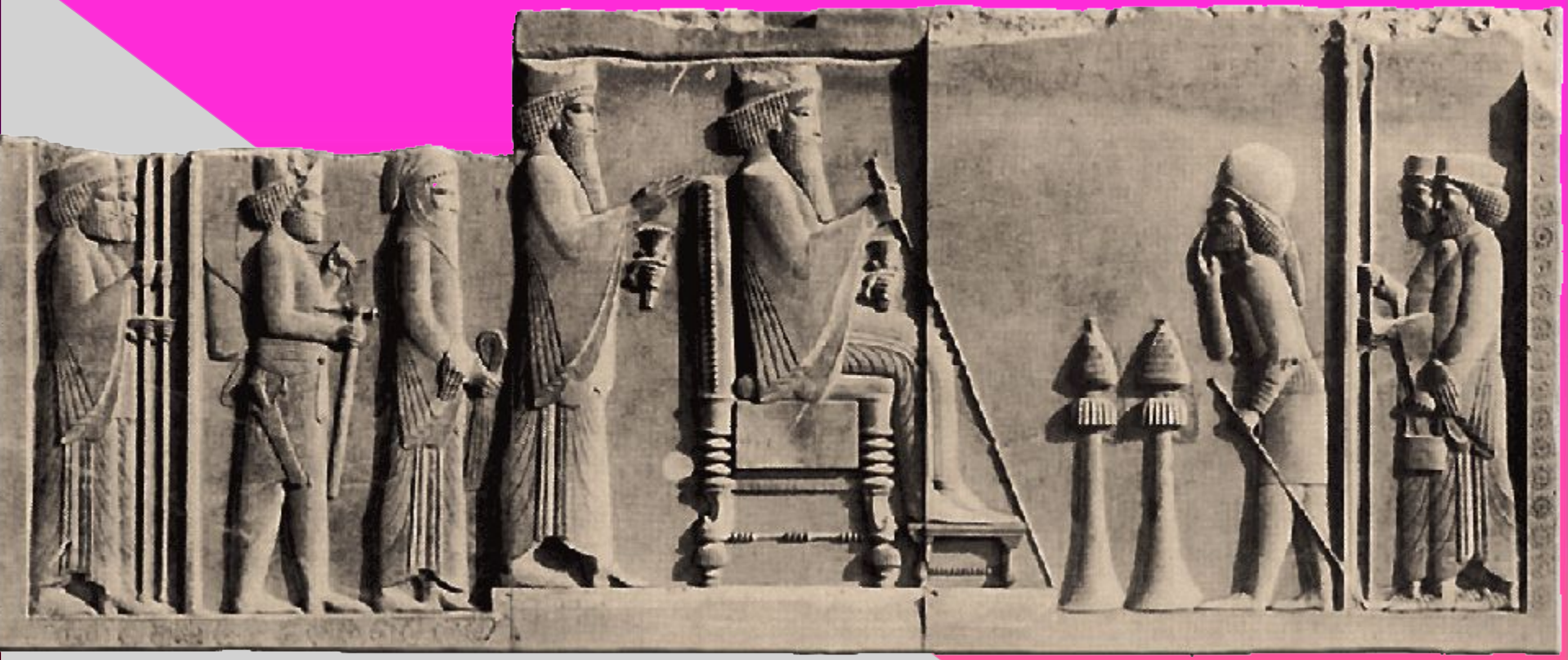

Дарий 1