# Урок математики в 4 классе

## *Тема: Числовой луч*

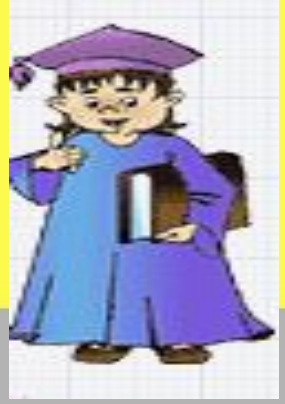

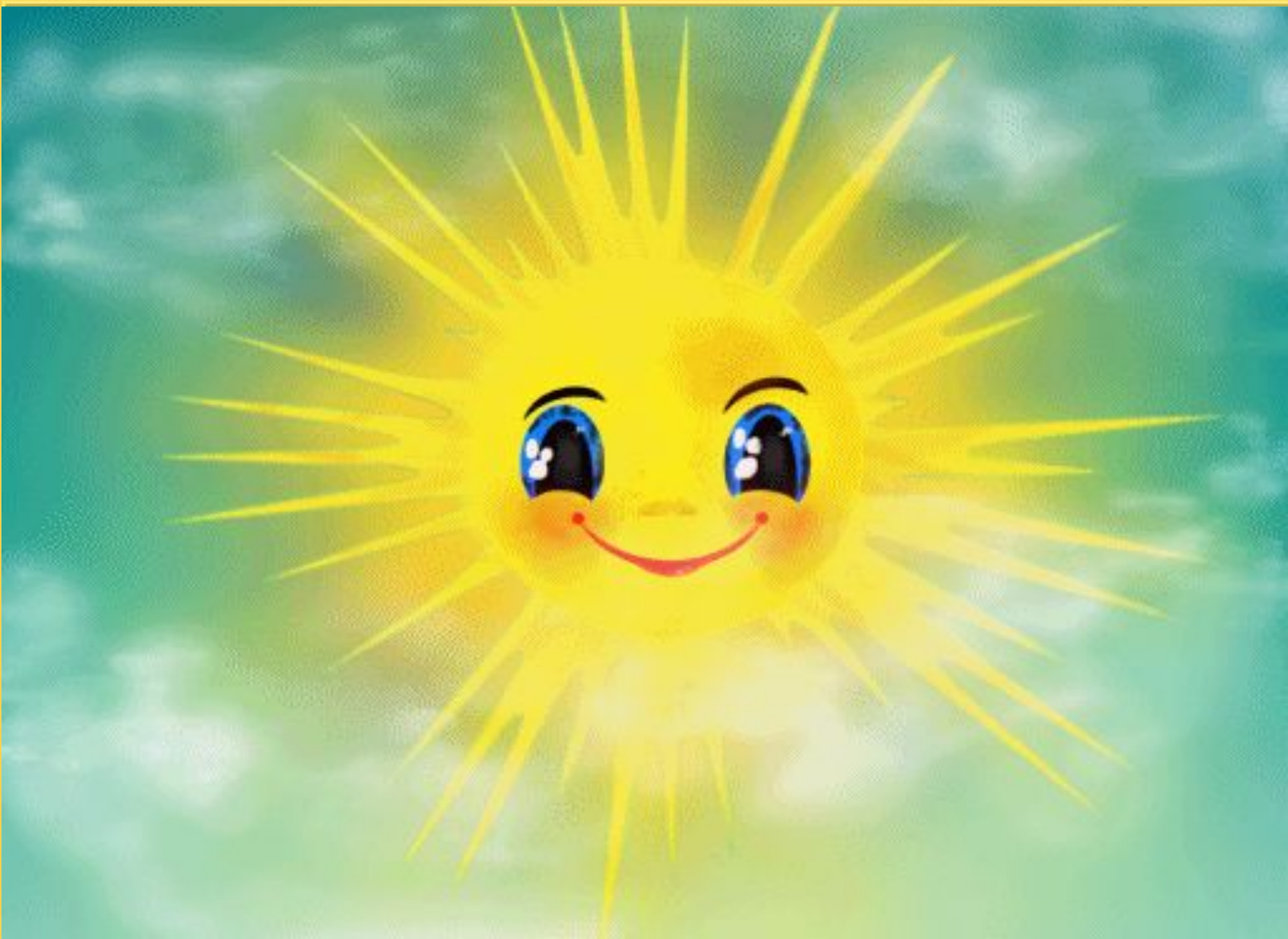

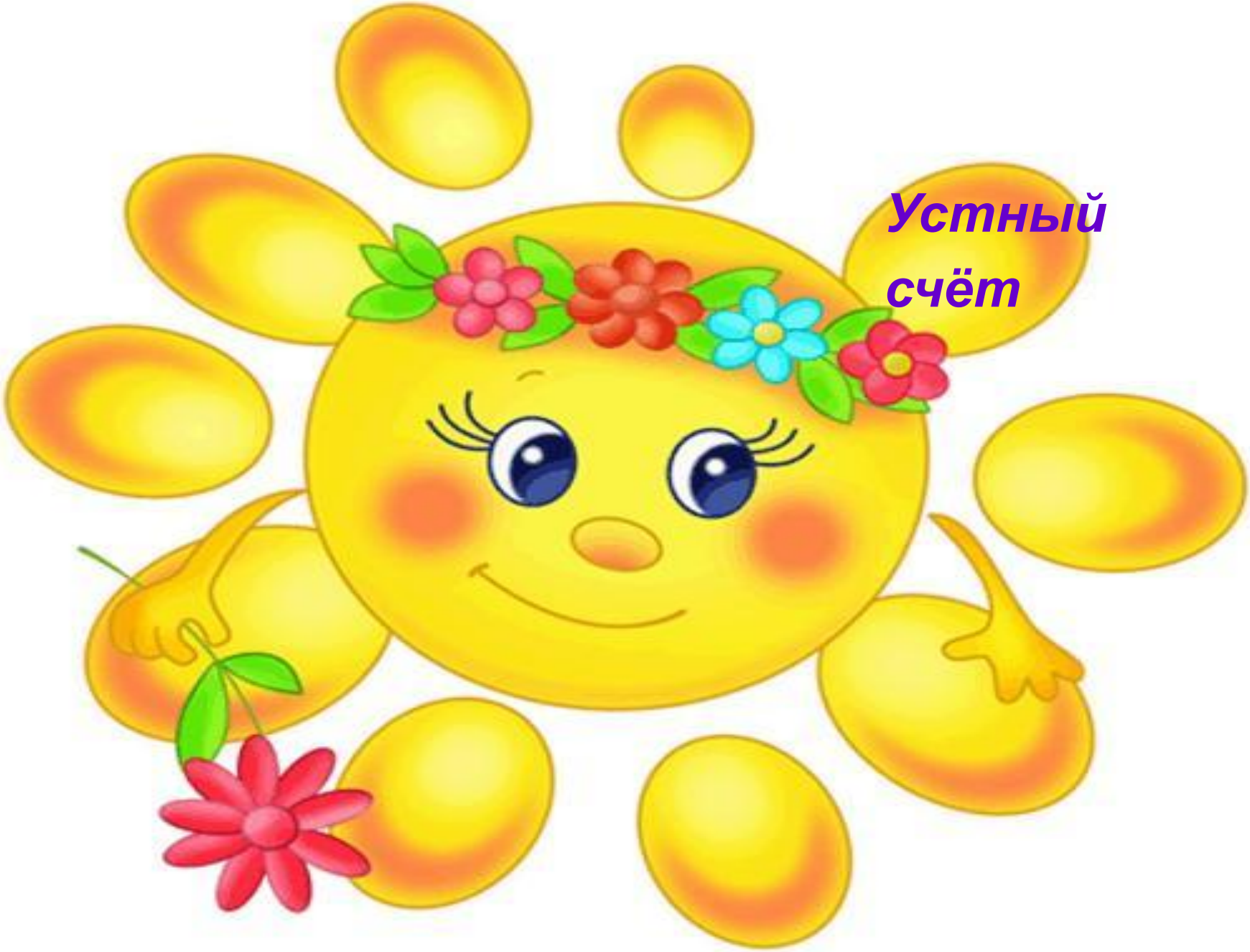

# Устный счёт

70-8
+ 19
:3
·2

54-37
·5
+15
·6

80-24
: 28
·33
+34

300·3
- 500
:20
+90

70:5
-2
·7
+16
:5

8·12
+ 4
:10
-6
·18

# Сравнение дробей

$$\frac{15}{12} > \frac{12}{12}$$

$$\frac{31}{60} > \frac{29}{60}$$

$$\frac{16}{16} = 1$$

$$\frac{5}{8} < \frac{7}{8}$$

$$1 < \frac{4}{3}$$

$$\frac{12}{12} = \frac{21}{21}$$

# Шкалы и координаты

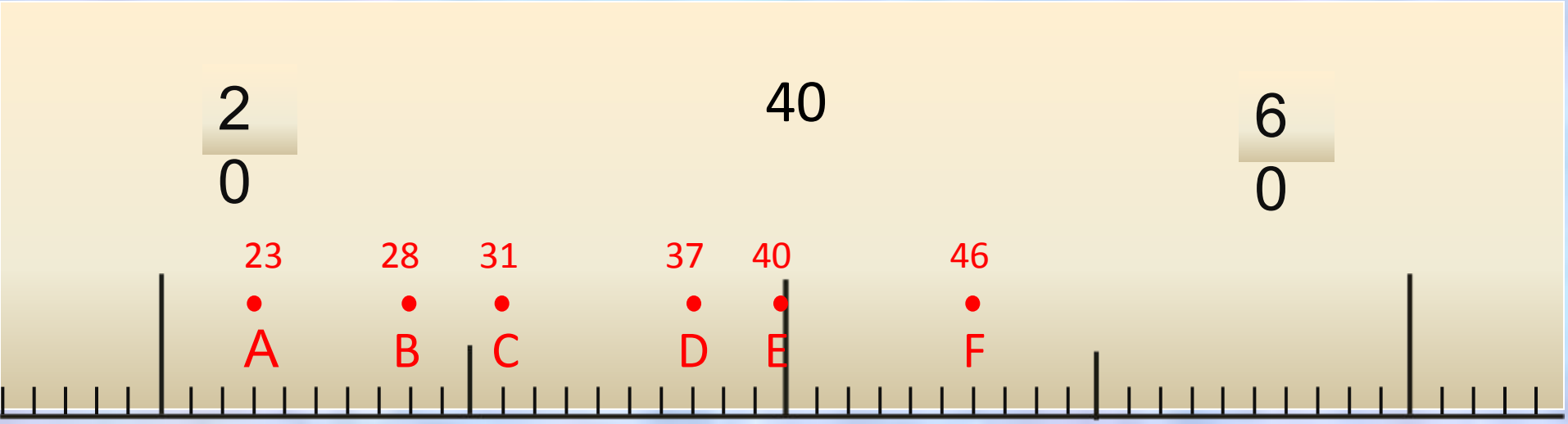

Какие числа соответствуют точкам на координатной шкале?

## *Определите цену деления шкалы на числовом отрезке:*

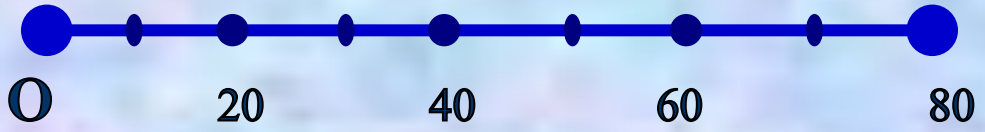


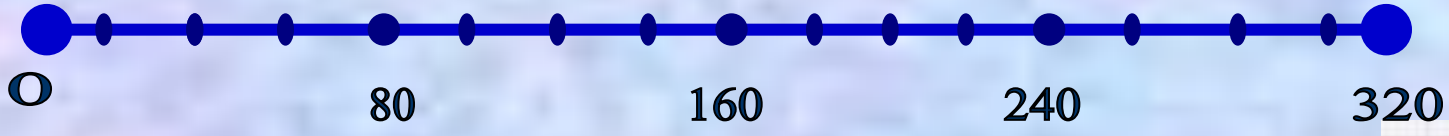


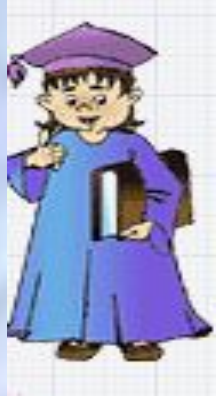

# Геометрические фигуры

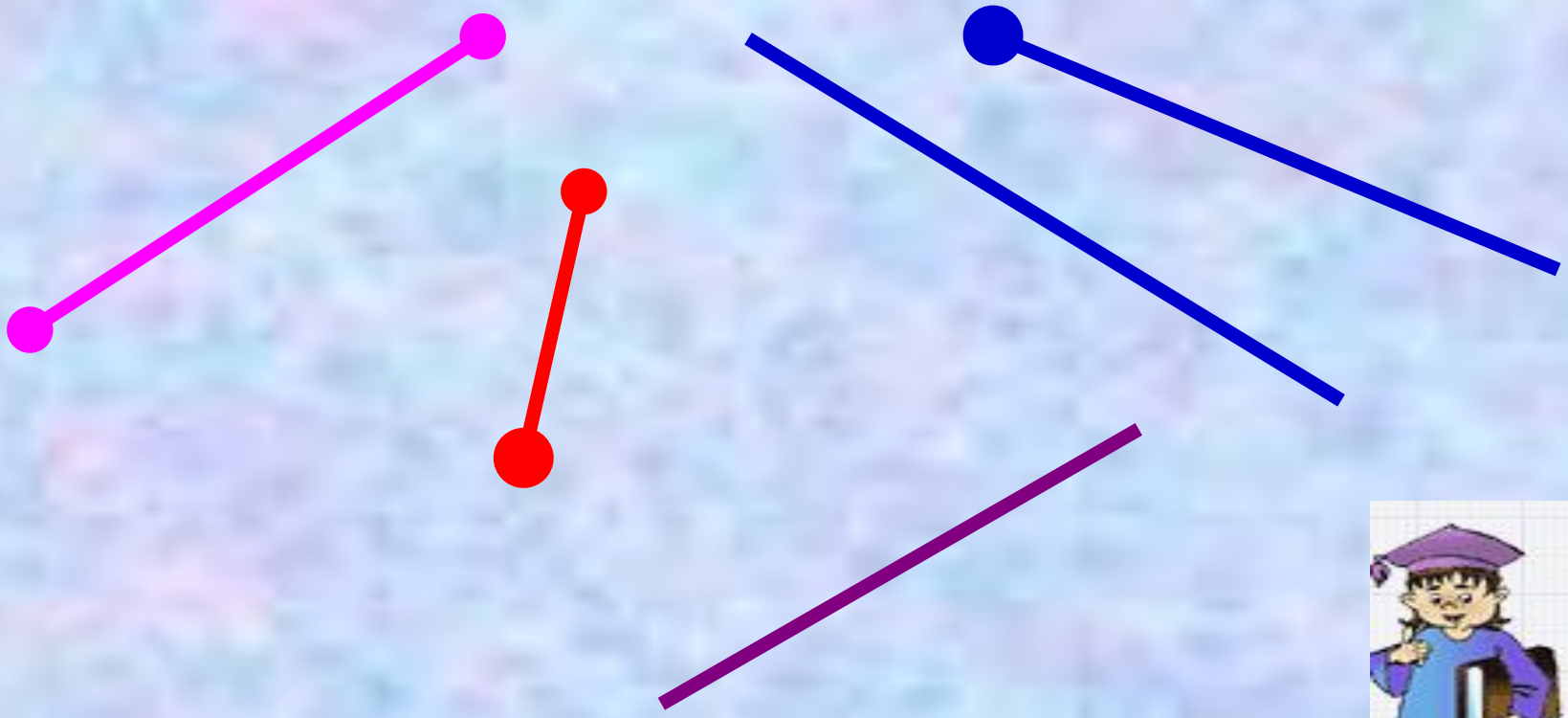

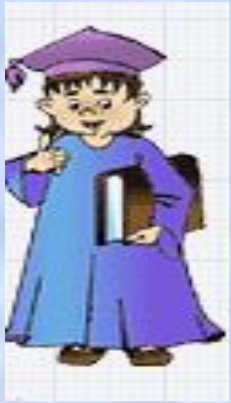

# ??????????????

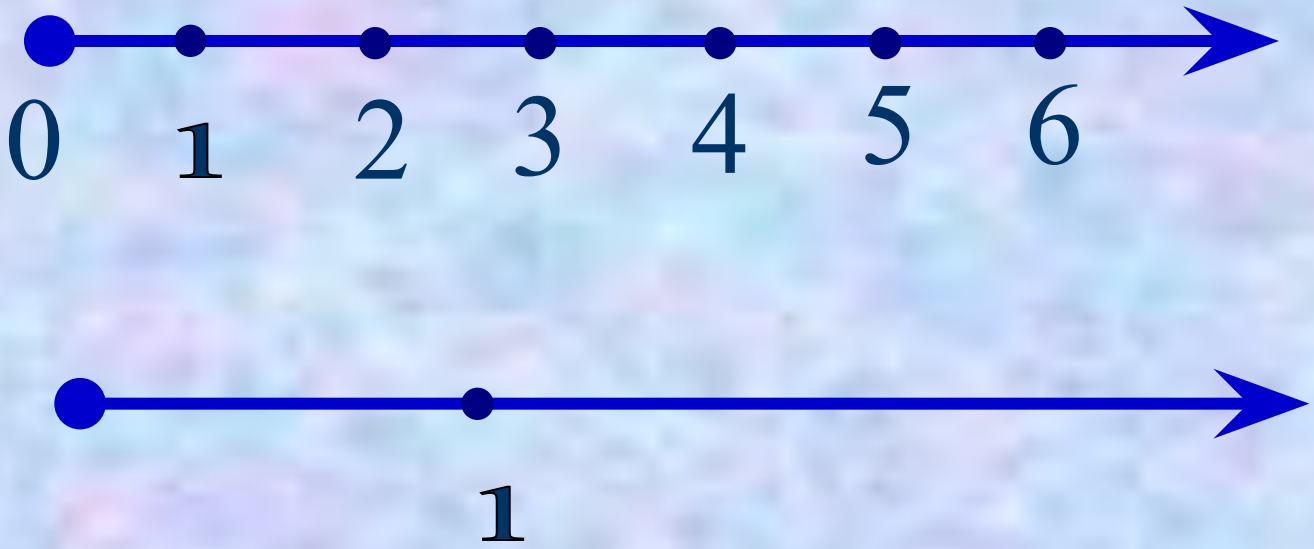


Мы получили бесконечную шкалу, которая называется…

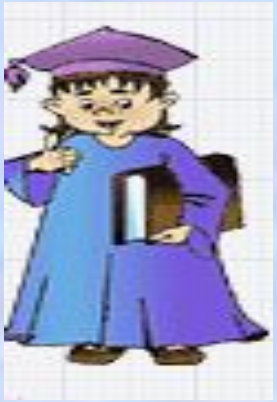

Это – солнечный луч

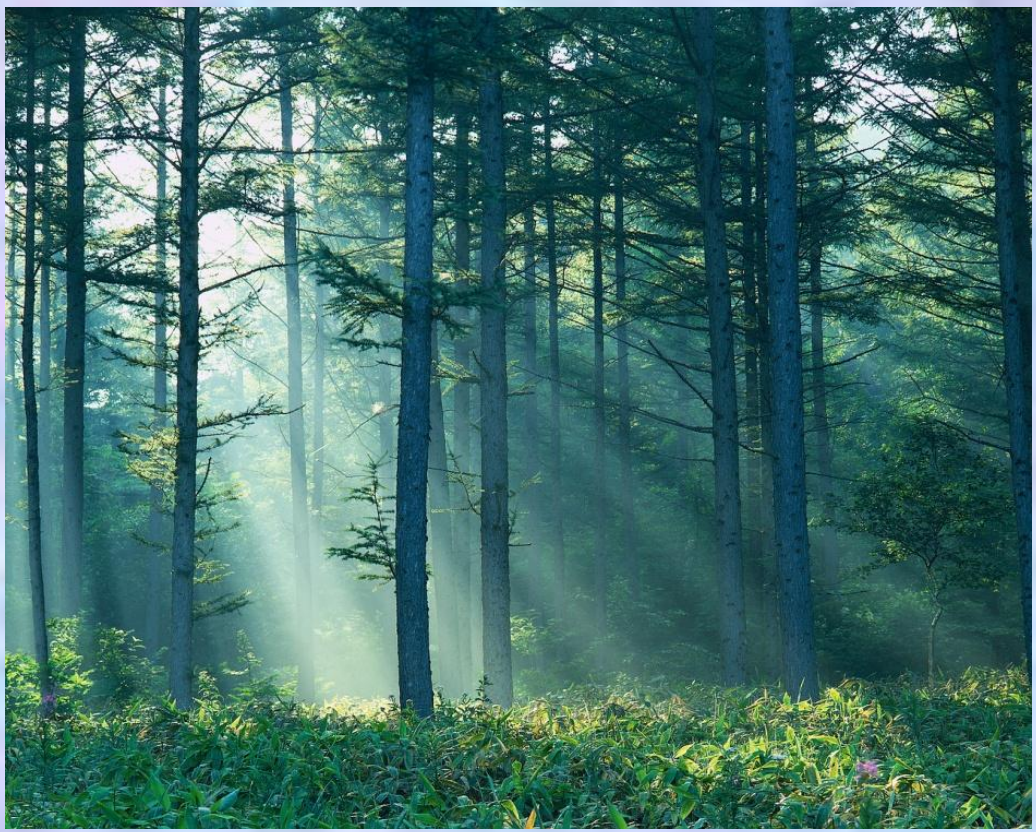

А это – **числовой луч**

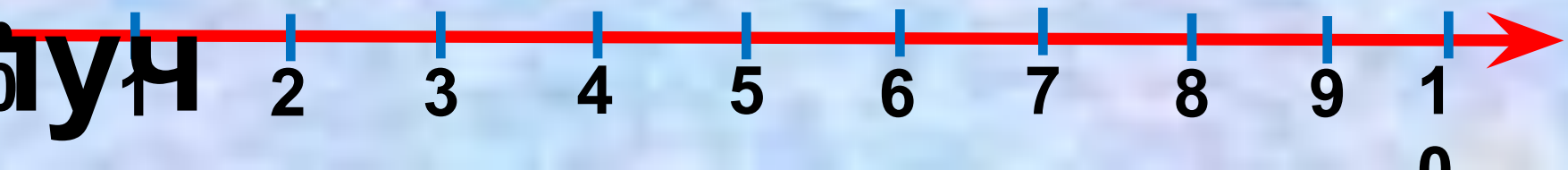

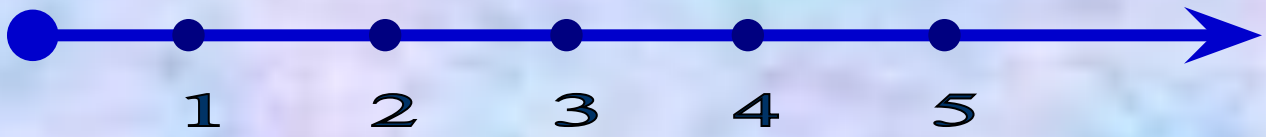


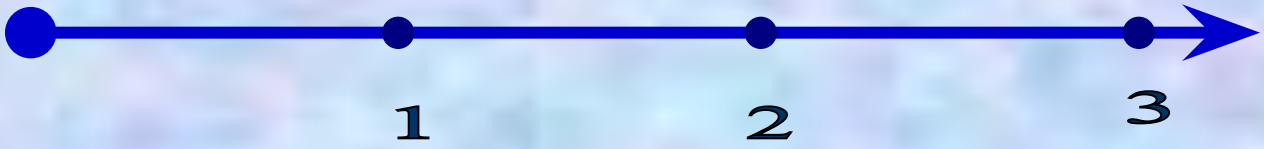


- **Вывод:**

Числовой луч – это бесконечная шкала.
С помощью числового луча можно сравнить числа.
Из двух чисел меньше то, которое расположено левее.

# Можно…

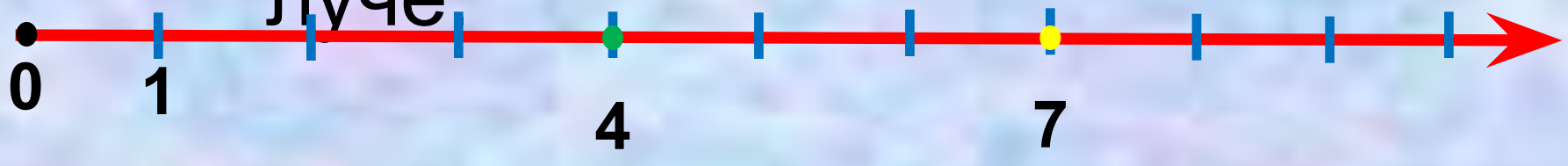

Отмечать числа на луче:

Сравнивать числа :

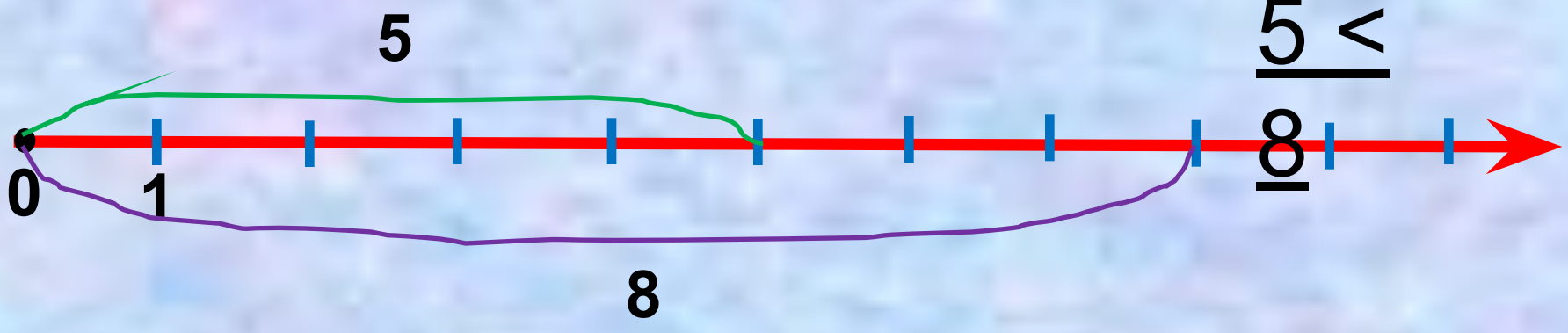


5 < 8

# Можно…

Увеличивать

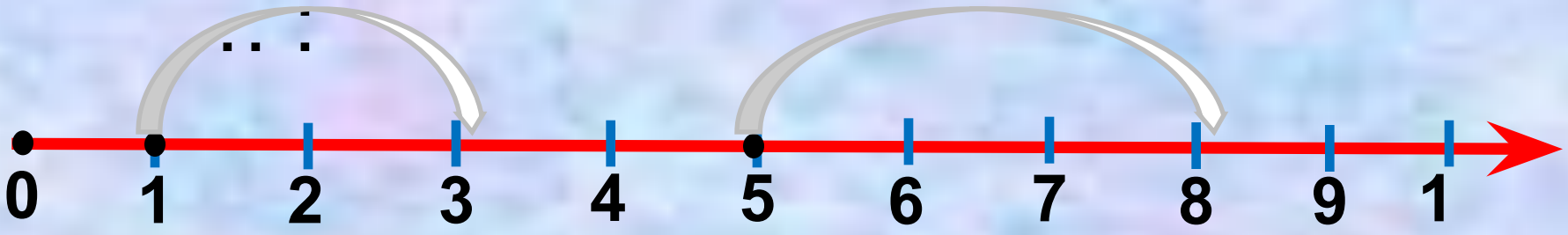

… :

1 + 2 =

3

5 + 3 =

8

…и уменьшать

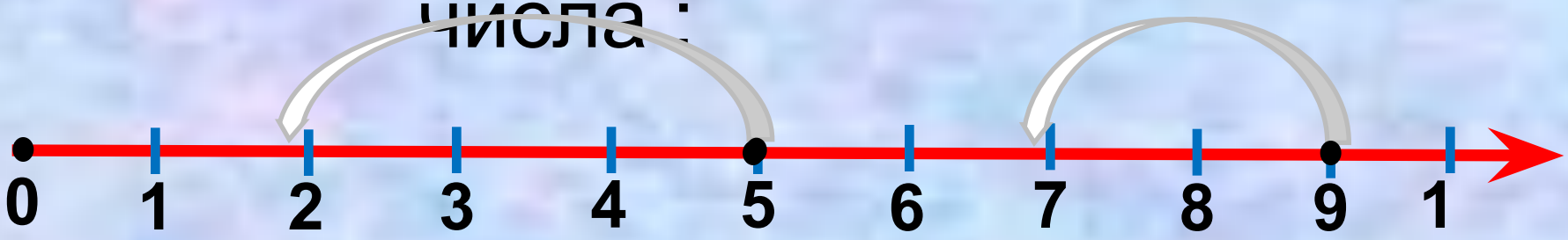

числа :

5 - 3 =

2

9 - 2 =

7

# Алгоритм:

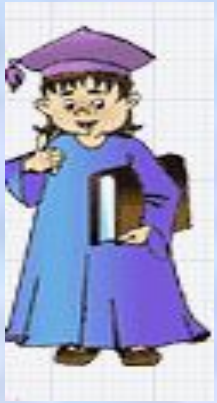

1) Поставить точку, провести вправо луч.
2) У начальной точки луча поставить 0.
3) Выбрать единичный отрезок и отложить его вправо от нулевой точки.
4) Найти место для чисел в соответствии с единичным отрезком.

# стр.58 №1 Найди ошибки в изображении числового луча.

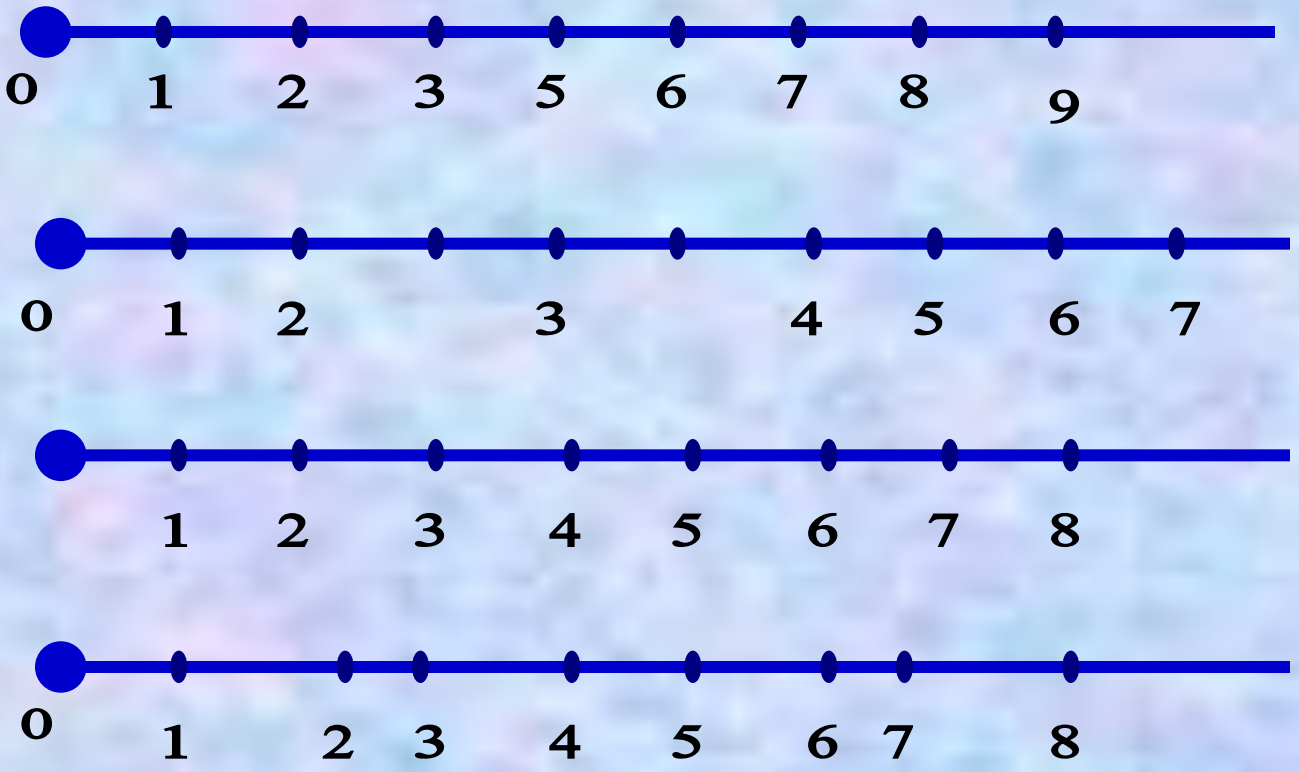


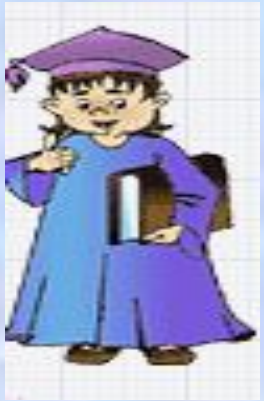

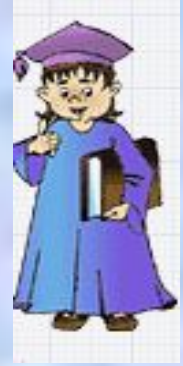

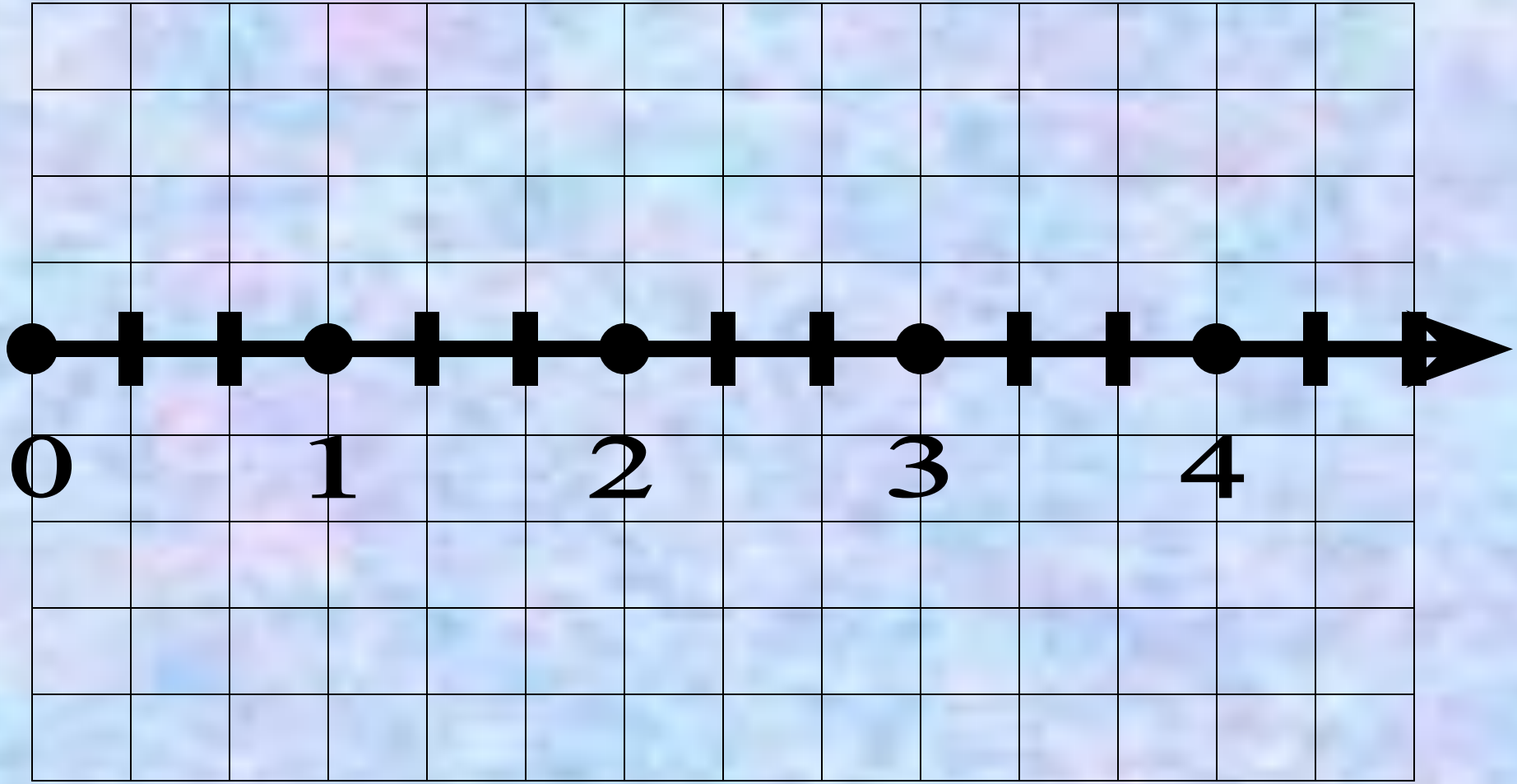

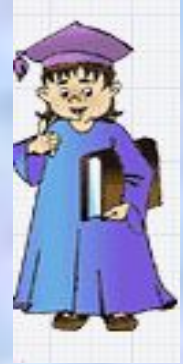

Стр.58 №2 (б) :
Построй луч, выбрав за единичный отрезок
3 клетки тетради

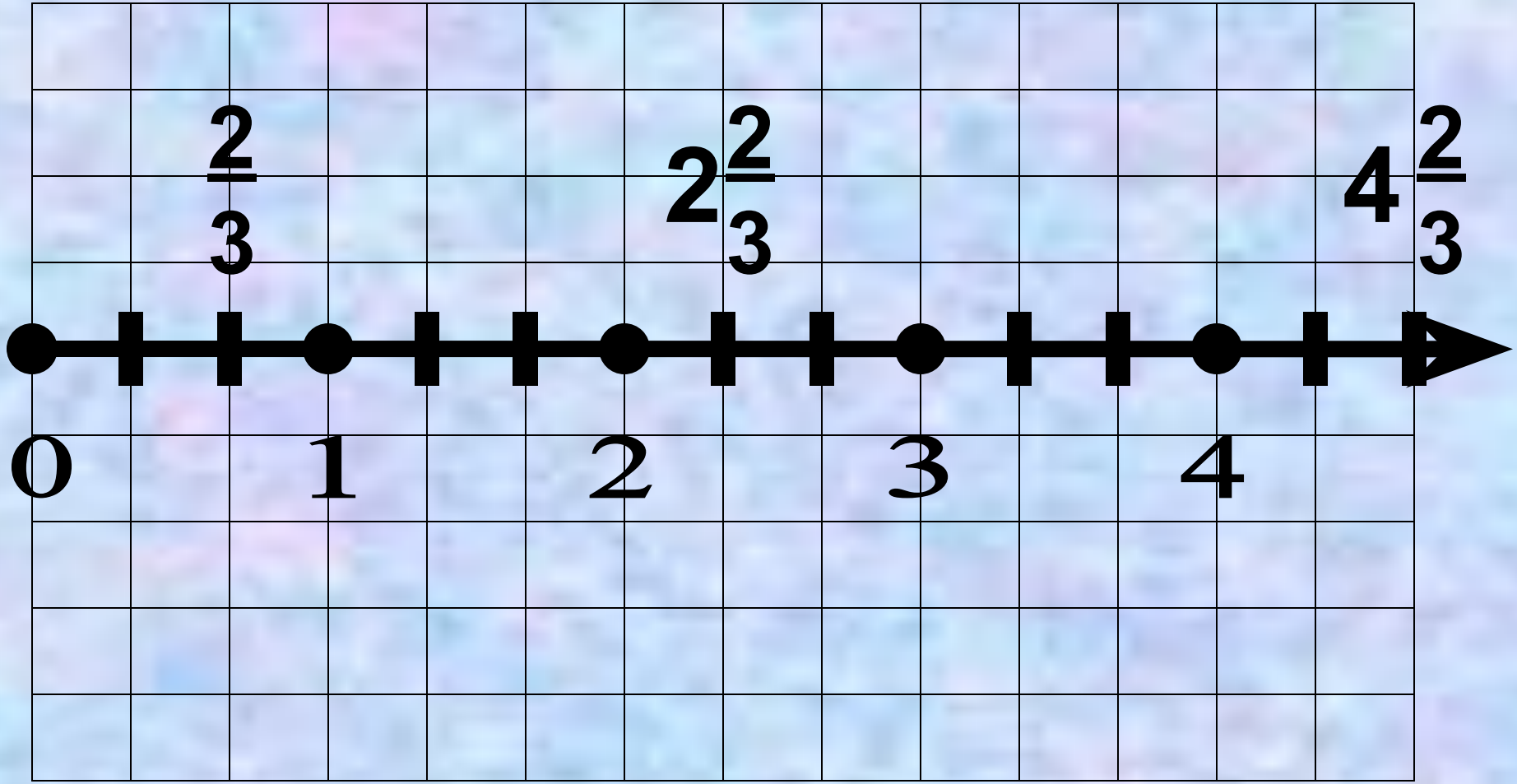

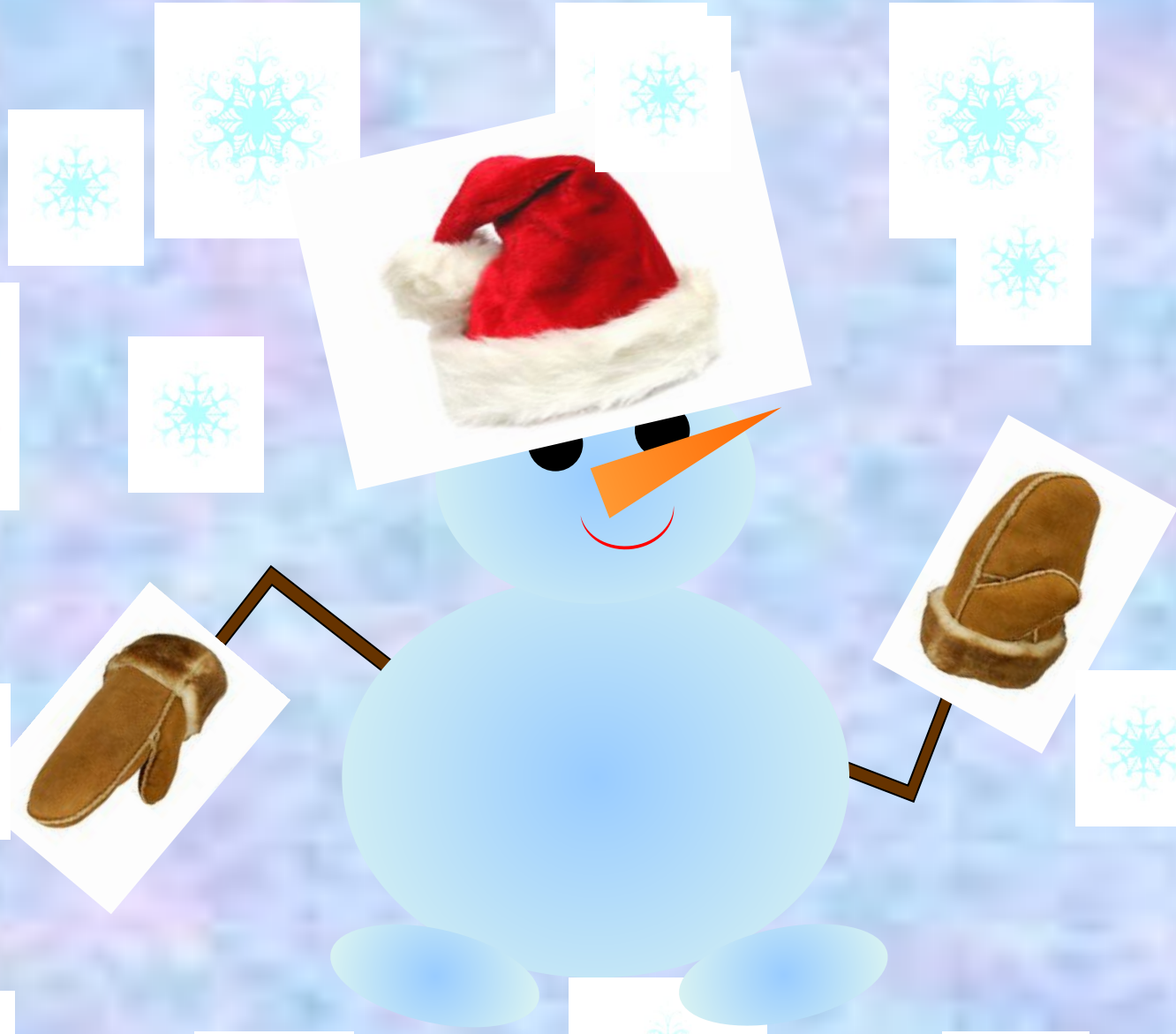

Стр.59 № 6 :

Построй луч, выбрав за единичный отрезок 3 клетки тетради. Отметь на нем числа

Сравнение с помощью числового луча.
№ 8

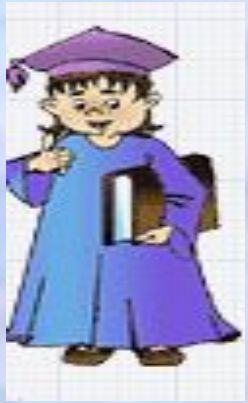

стр.59

***Проверка:***

**а) $x < y$ б) $x = y$**

**$y > x$**

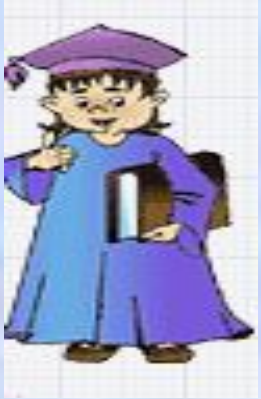

Стр.60 №11

1) 24*2=48(км)-**S** по реке

2) 24-4=20(км/ч)-**V** по озеру

3) 20*3=60(км)- **S** по озеру

4) 48+60=108 (км)

# *Лестница успеха*

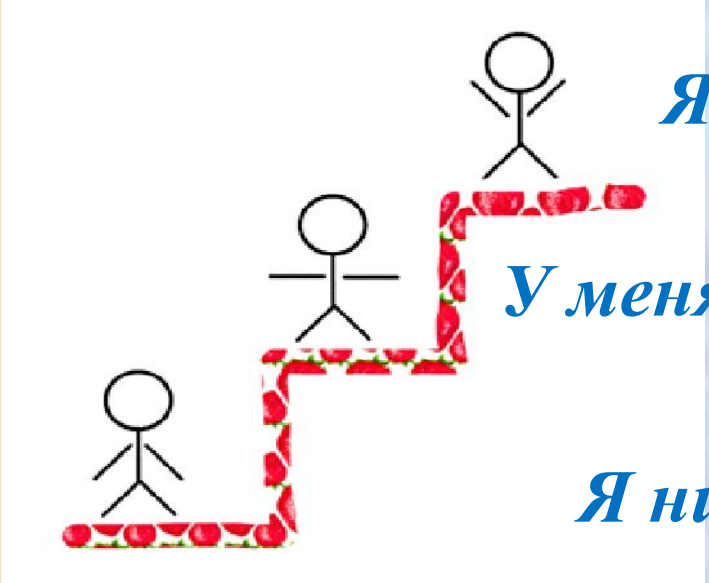

***Я все понял, все получилось***

***У меня получилось , но не все***

***Я ничего не понял***

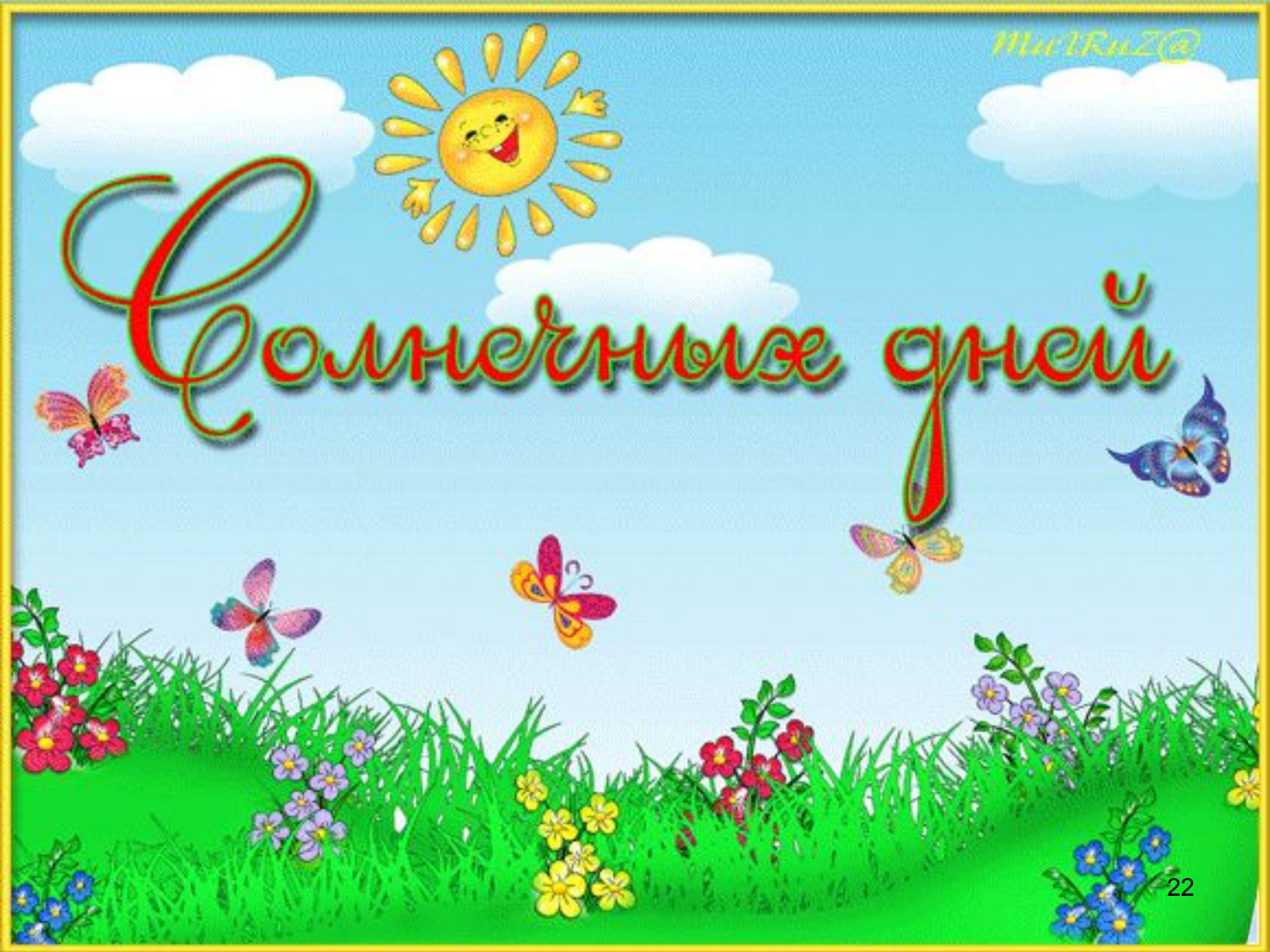
Солнечных дней

**Домашнее задание:**

Стр.59 №9,№10,№16

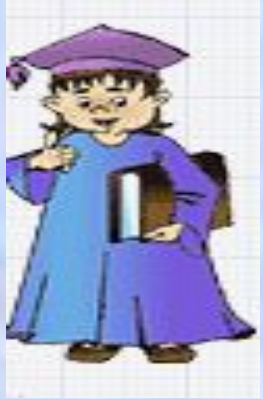

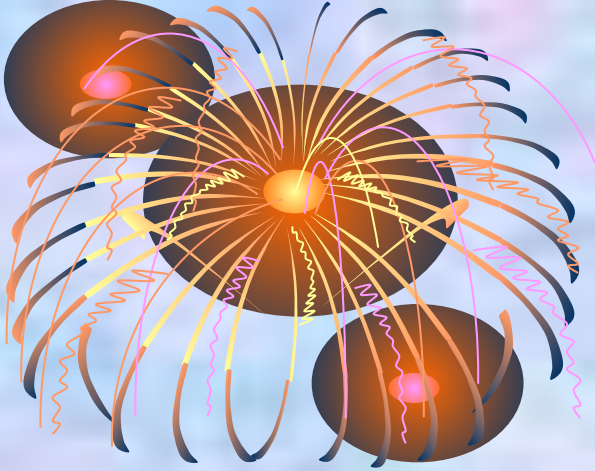

Спасибо за внимание!

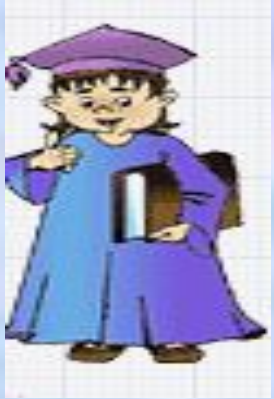