Муниципальное бюджетное образовательное учреждение Тогучинского района Горновская начальная общеобразовательная школа

урок математики в 4 классе

Тема *«График движения»*

учитель высшей квалификационной категории

С.В.Мостовенко

Начинается урок

Он пойдёт ребятам впрок,

Постарайтесь всё понять,

Да и правильно считать!

И $\frac{1600}{в} = 920 - 52$ В = 40

Д a + 54 = 210 70 3 a = 156

В $\frac{x}{4} = 80 - 45$ 35 X = 140

Н y · 27 = 83 54 29 У = 2

Ж (50 – Z) : 7 + 195 = 200 40 5 Z = 15

Е (270 : c – 2) · 30 = 840 7 020 C = 9

156	140	40	15	9	2	40	9
Д	В	И	Ж	Е	Н	И	Е

Движение -

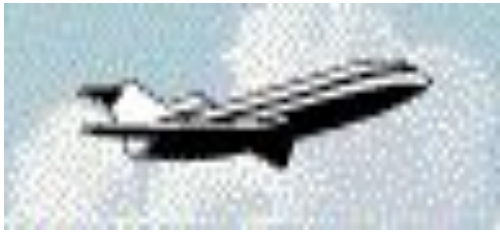

1. Находиться в движении, перемещаться, направляться.

2. Перемещение кого (чего)-нибудь в определённом направлении.

3. Изменение положения тела или его частей.

4. Внутреннее побуждение, вызванное каким-нибудь чувством, переживанием.

5. Езда, ходьба в разных направлениях.

6. Активная деятельность многих людей, направленная на достижение общей цели.

«Блиц-турнир»

- Расстояние между двумя замками 168 км. Посыльный 4 часа мчался на лошади со скоростью 36 км/ч, а остальной путь вынужден был бежать со скоростью 8 км/ч. Сколько часов посыльный добирался до замка?

  (168 – 36 · 4) : 8 + 4 = 7 (ч)

- Два поезда вышли одновременно навстречу друг другу из двух городов, расстояние между которыми 600 км. Скорость первого поезда 70 км/ч, а второго – 80 км/ч. Какое расстояние было между поездами через 3 часа после выхода?

  600 – (70 + 80) · 3 = 150 (км)

- Гонец прошёл по долине 100 км, а по горной дороге – лишь 24 % этого пути. С какой скоростью шёл гонец по горной дороге, если прошёл её за 3 часа?

  100 : 100 · 24 : 3 = 8 (км/ч)

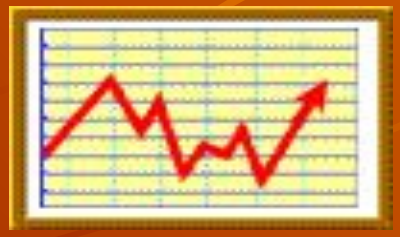

Чем круче вверх поднимается график, тем

больше скорость.

Горизонтальный график движения - это

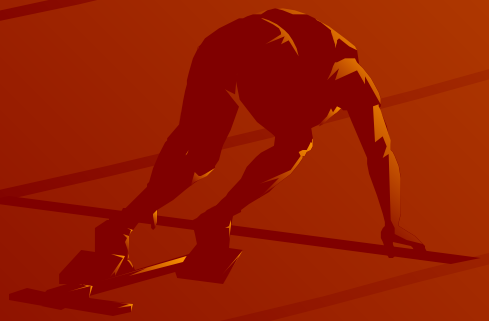

отсутствие движения.

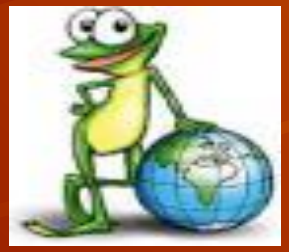

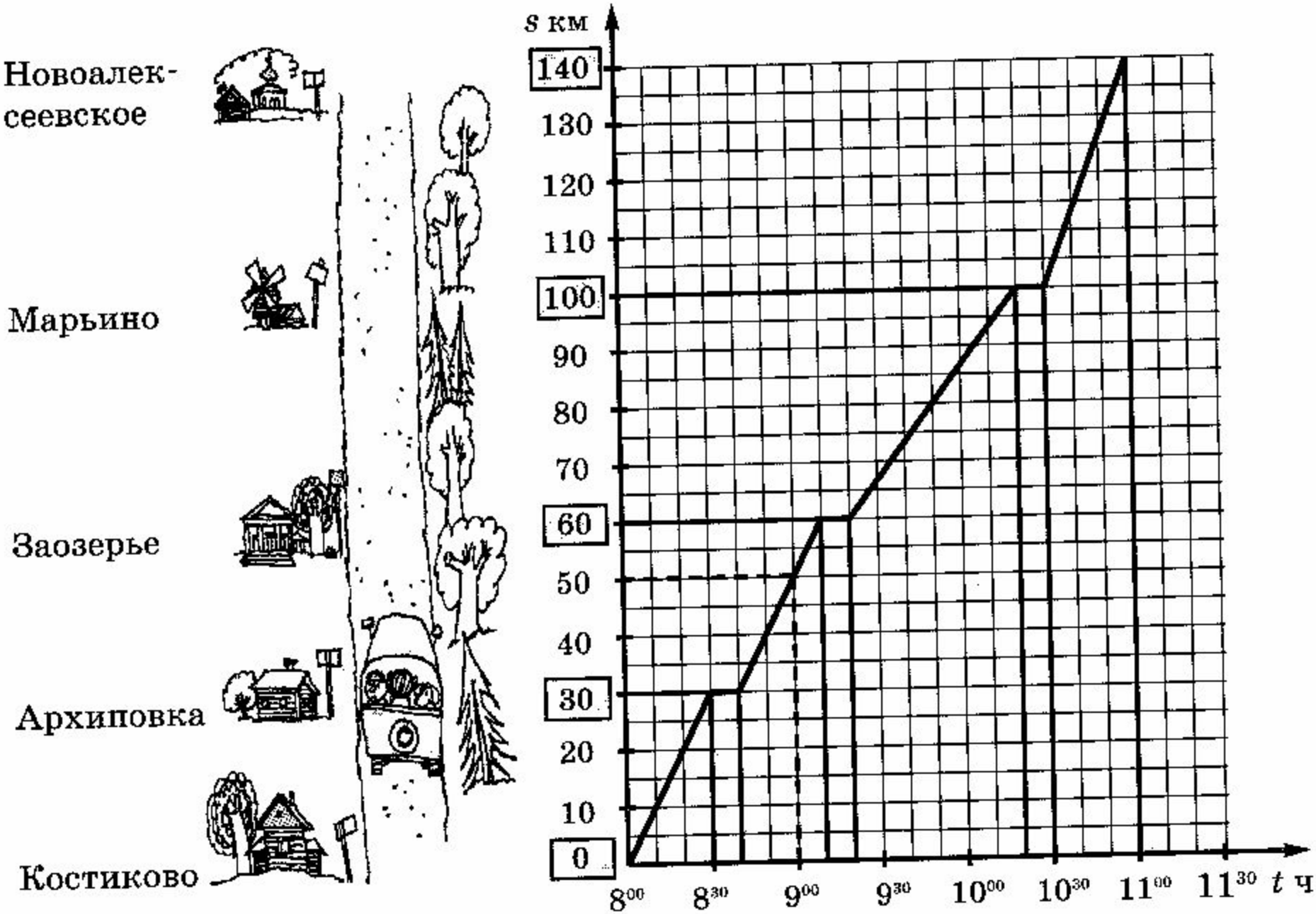
Новоалексеевское
Марьино
Заозерье
Архиповка
Костиково
s км
140
130
120
110
100
90
80
70
60
50
40
30
20
10
0
8⁰⁰
8³⁰
9⁰⁰
9³⁰
10⁰⁰
10³⁰
11⁰⁰
11³⁰
t ч

Проверь!

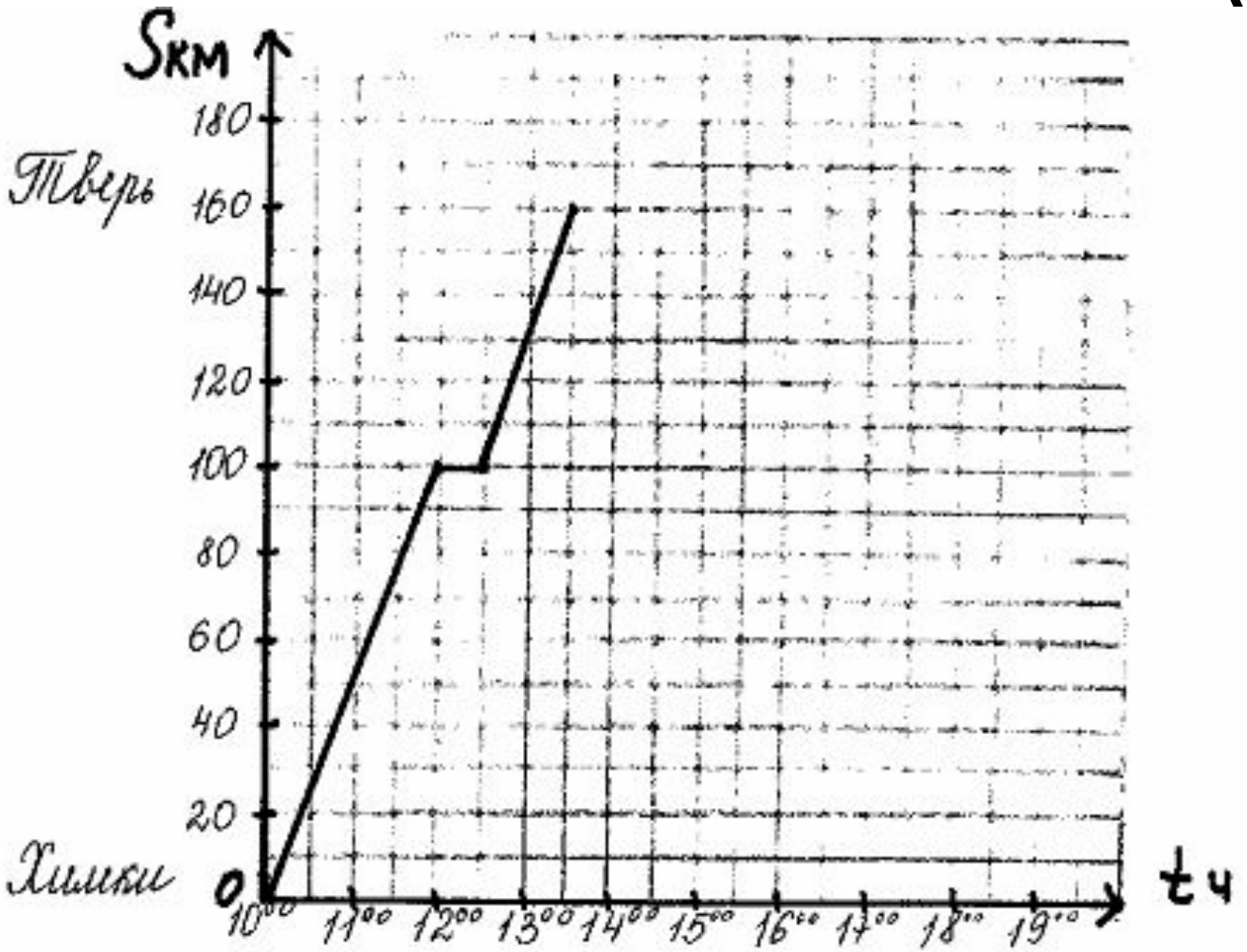
Sкм
180
160
140
120
100
80
60
40
20
0
Тверь
Химки
10⁰⁰
11⁰⁰
12⁰⁰
13⁰⁰
14⁰⁰
15⁰⁰
16⁰⁰
17⁰⁰
18⁰⁰
19⁰⁰
t ч

Что позволяет определить график движения?

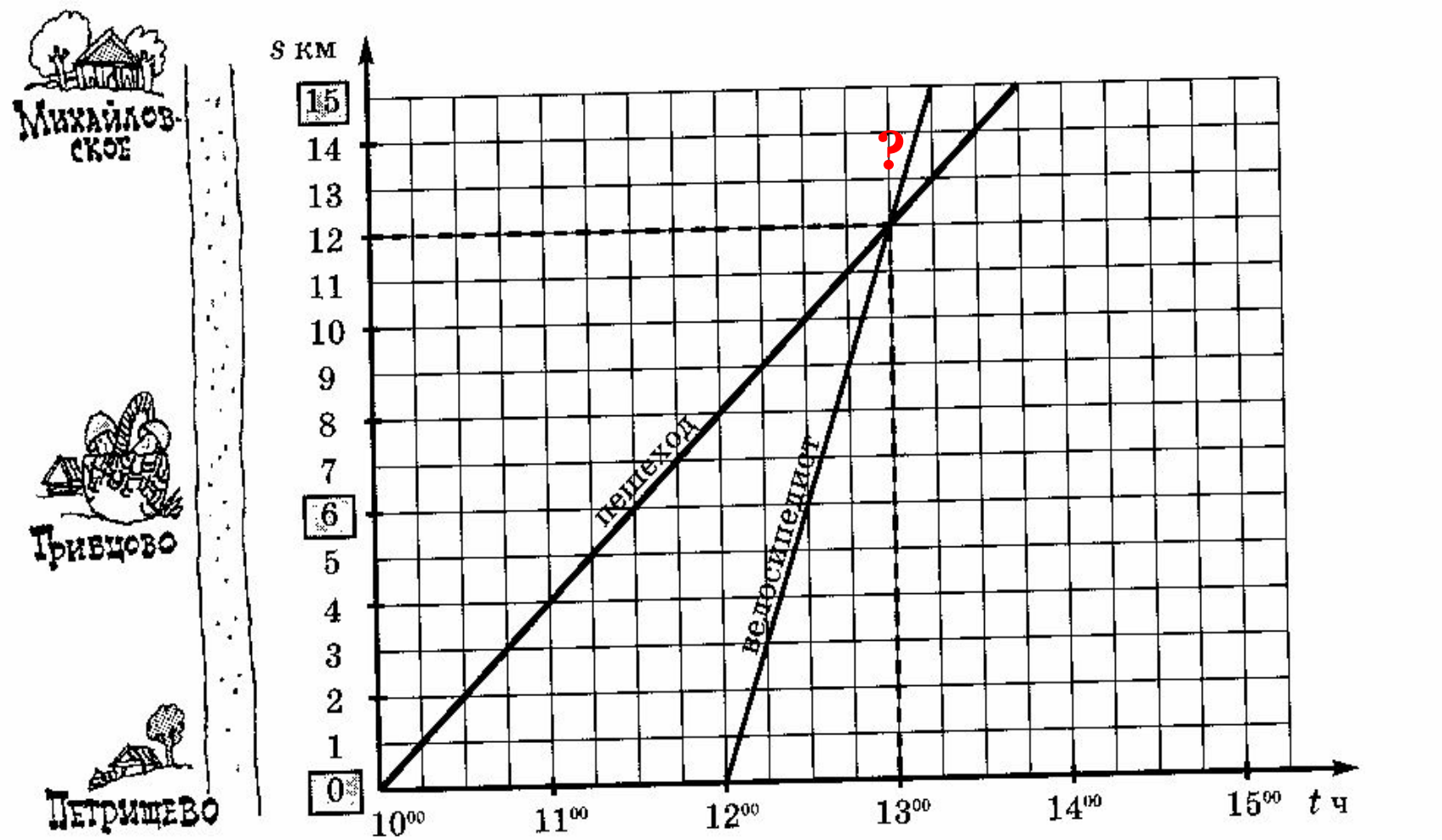