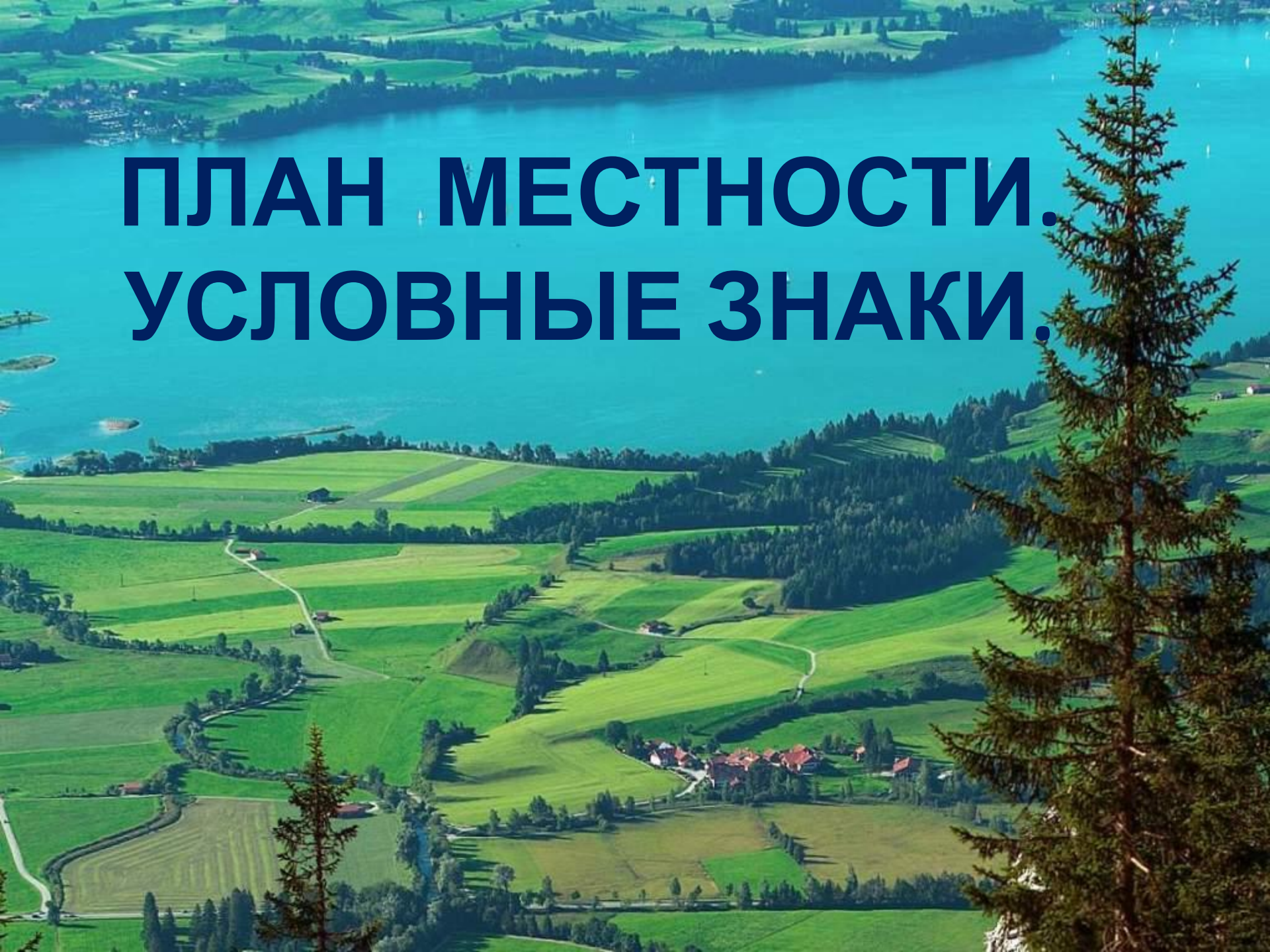

ПЛАН МЕСТНОСТИ. УСЛОВНЫЕ ЗНАКИ.

Виды изображений земной поверхности

Аэрофотоснимок

Рисунок

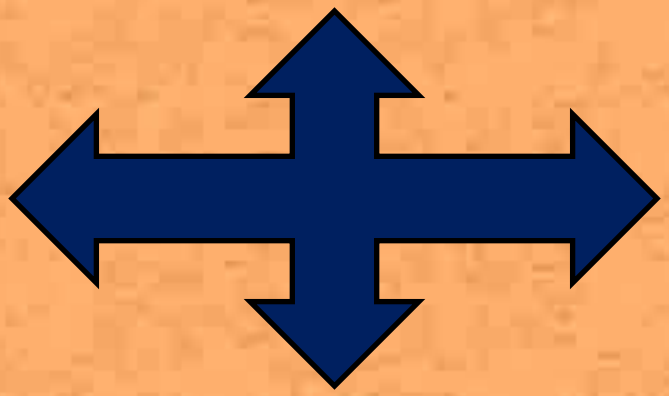

Снимок из космоса

План местности

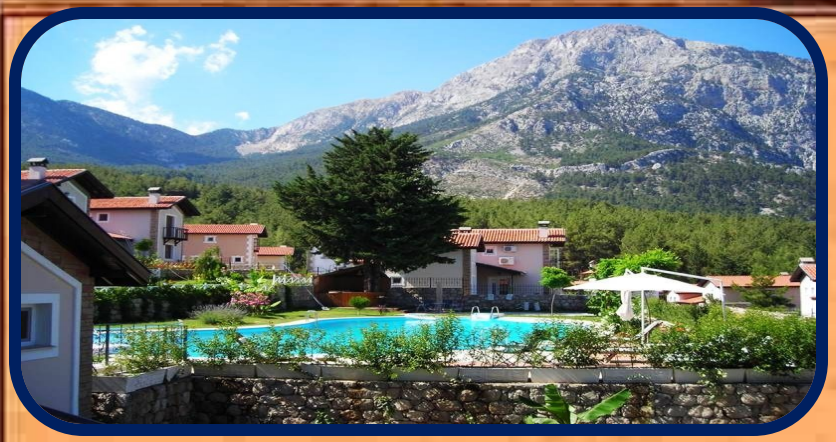

Рисунок

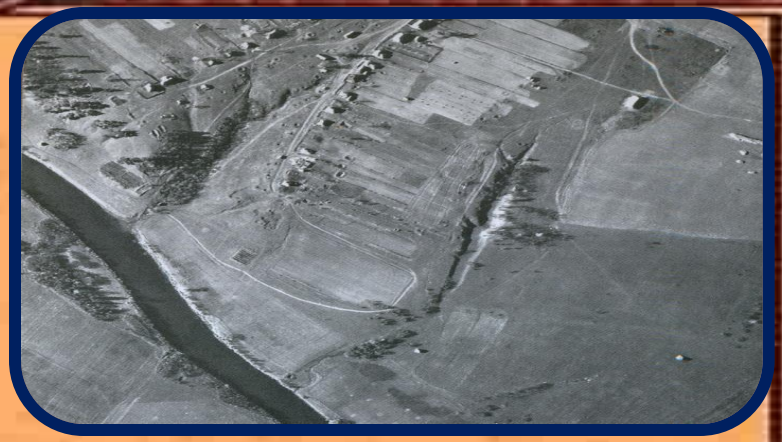

Аэрофотоснимок

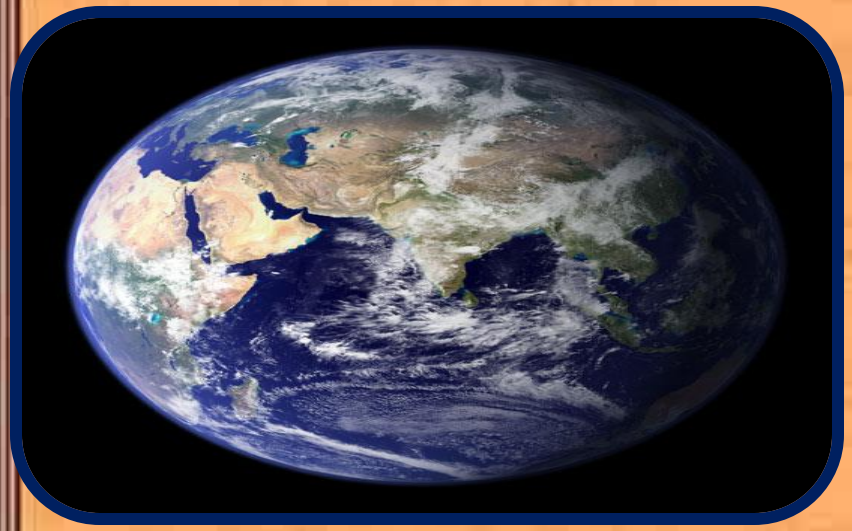

Снимок из космоса

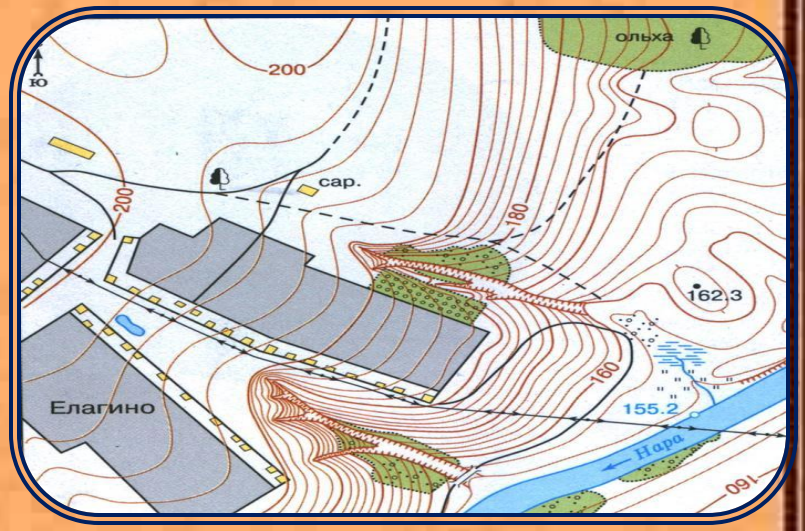

План местности

Сравним два вида изображений

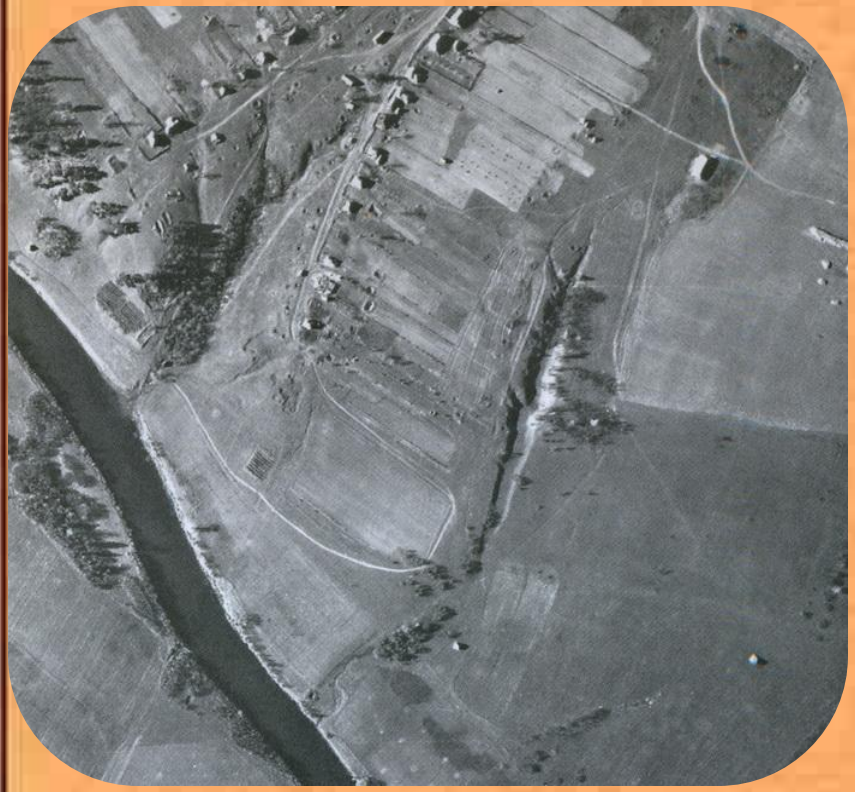

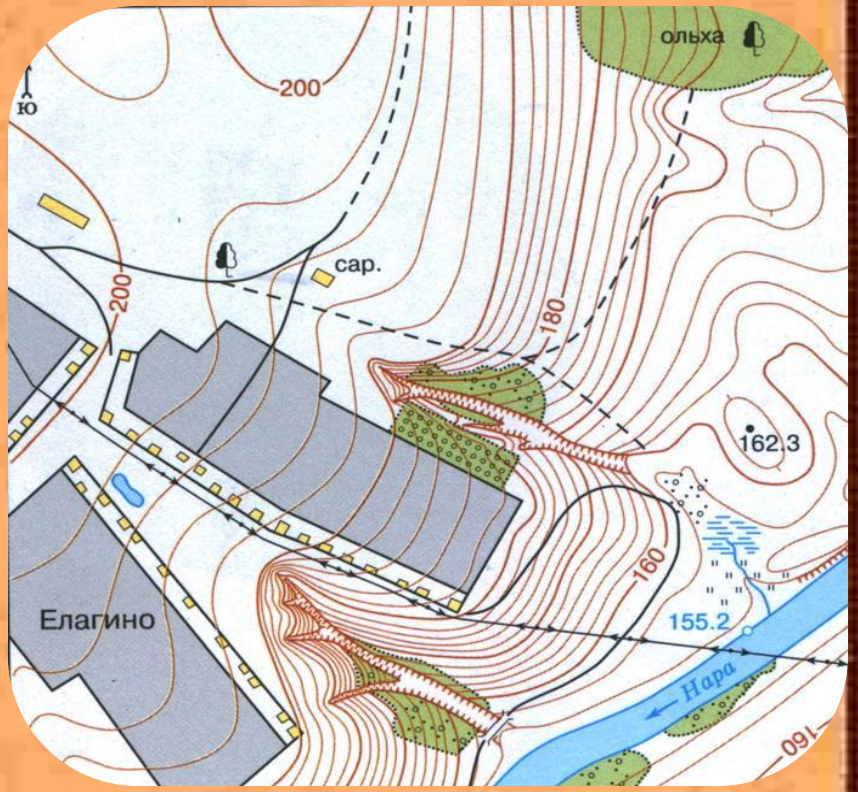

Аэрофотоснимок

План местности

Особенности плана местности:

1) чертёж;

2) все крупные предметы изображены сверху;

3) по плану можно получить больше информации:

- о названии населённых пунктов, улиц, рек и т. д.
- о направлении на север, юг, запад, восток
- о течении рек
- о высоте земной поверхности

4)

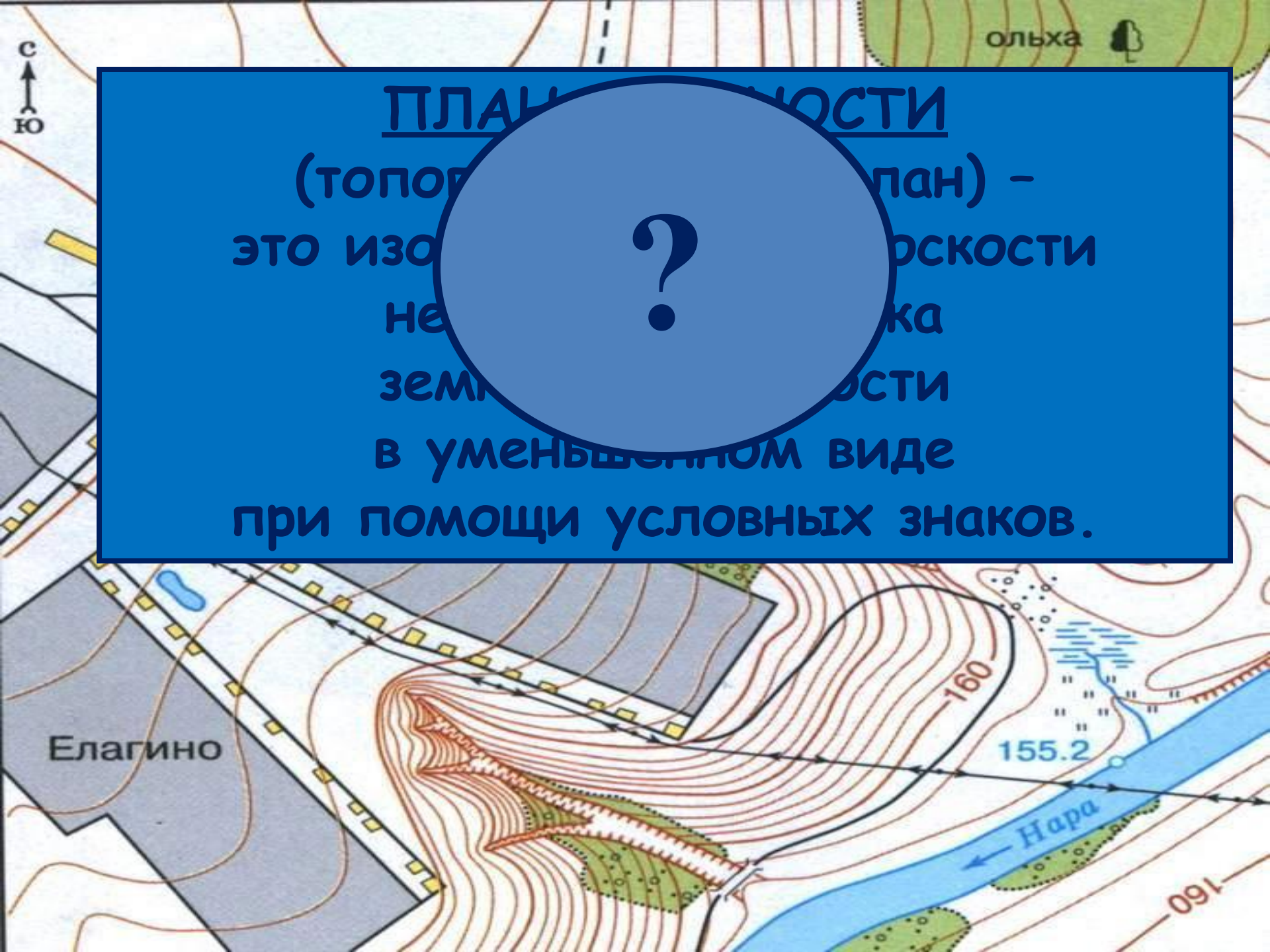

план местности составляется с помощью

ПЛА ОСТИ

(топо пан) –

это изо оскости

не ка

земн сти

в уменьшенном виде

при помощи условных знаков.

?

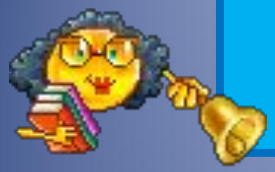

Условные знаки

Здания (жилые и нежилые)

Грунтовая (проселочная) дорога

Полевая дорога, тропа

155.2

Река с отметкой уреза воды

Озеро, пруд

Кустарник

Луг

180

Горизонтали

•162.3 Отметки высот

Овраг

Обрыв

Лес лиственный

Болото

а б

Пашня (а), огород (б)

Требования к условным знакам:

Цвет

Простота

Непохожесть друг на друга

Одинаковая форма и величина

Изображенные знаки напоминают сами предметы

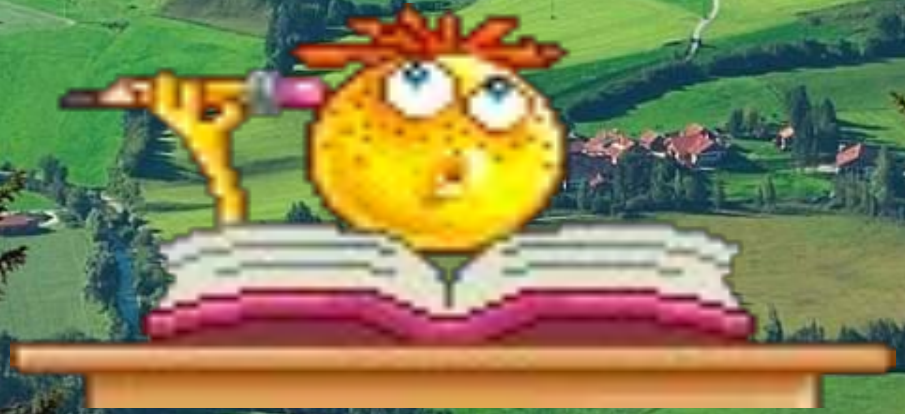

ДОМАШНЕЕ ЗАДАНИЕ:

1) п. 4 (прочитать)

2) выучить записи в тетради