МОКУ Падунская специальная (коррекционная) общеобразовательная школа –интернатVIII вида

Устный счёт от 1 до 20

Подготовила: учитель начальных классов
Учайкина Наталья Николаевна

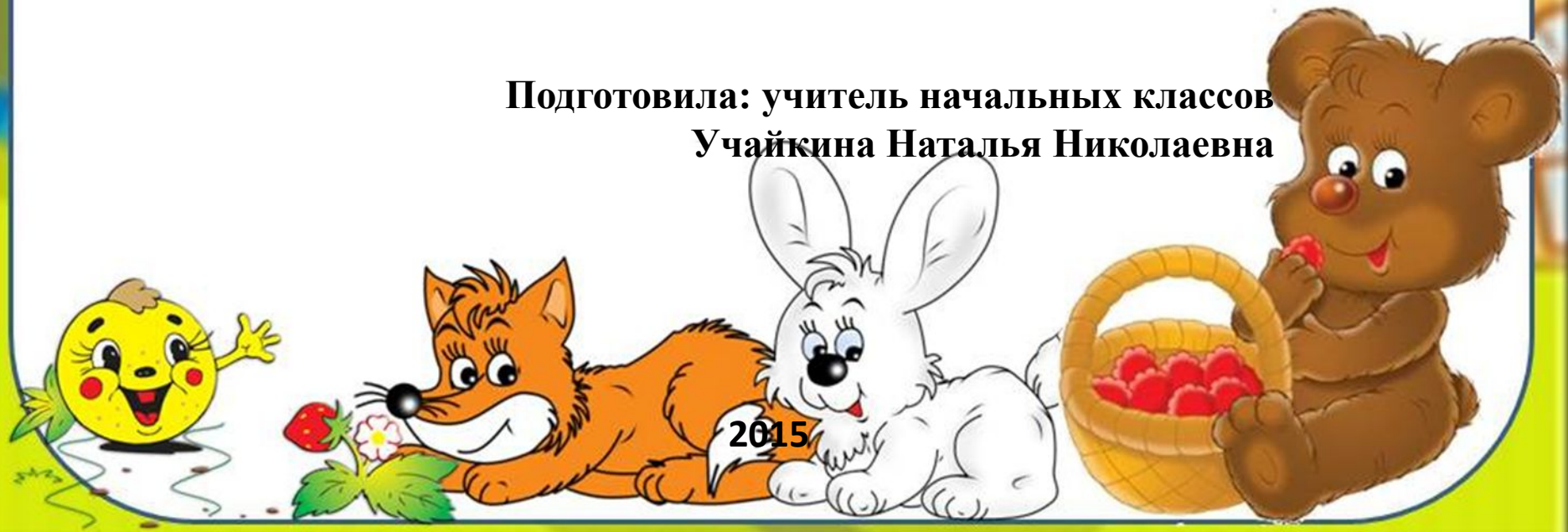

2015

Какое число следует за …. ?

Назовите число меньше…..на…. ?

Назовите число больше….на…?

Какое число стоит между ….?

Какое число стоит справа от …?

Какое число стоит после….?

Какое число стоит за ….?

Какое число стоит слева…?

Назовите соседей числа…?

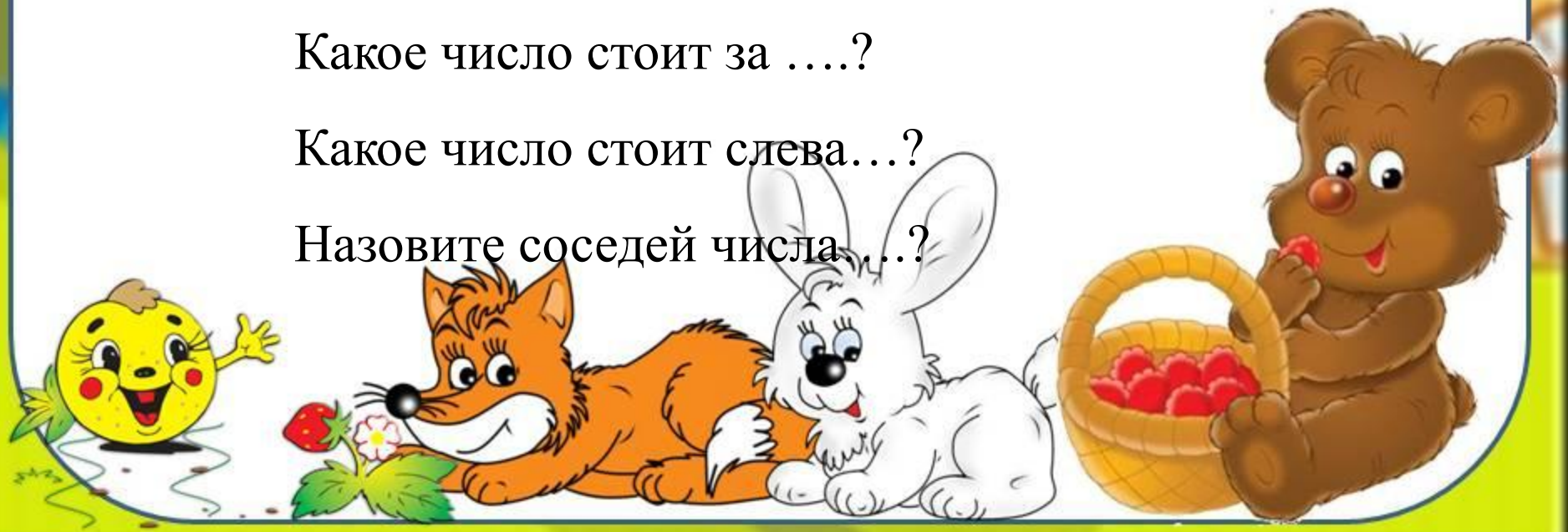

Засели домик

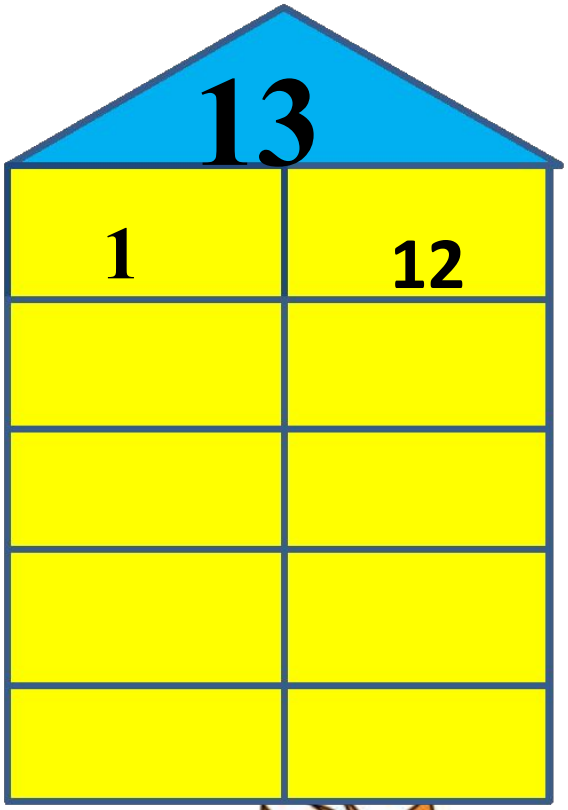

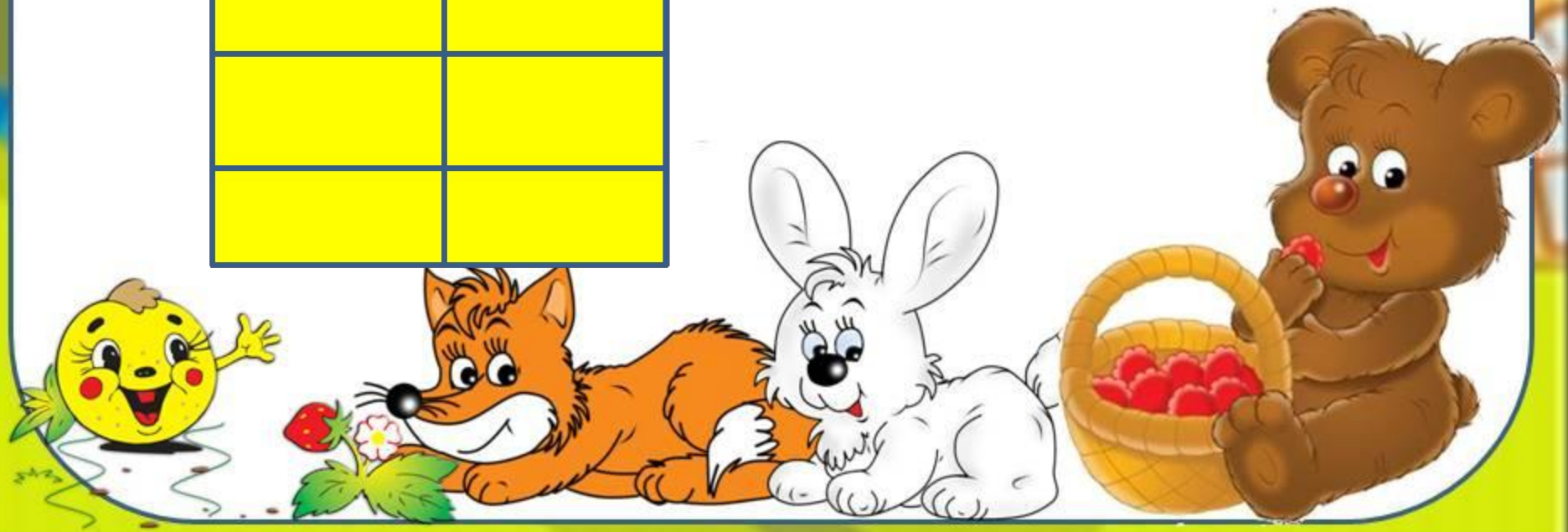

Заполни числовой ряд

1,…,3,…,…,6,7,…,9,10,11,…,…,…,15,16,…,18,…,20.

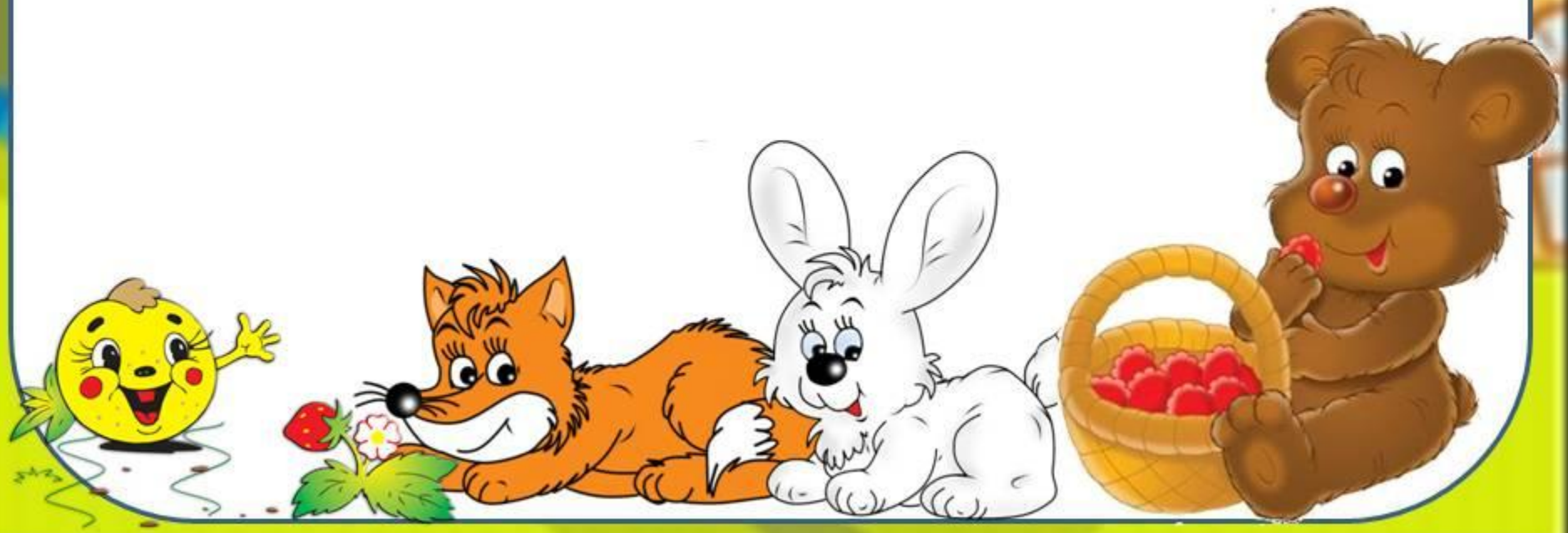

4

1 оранж.

2 син.

3 жёлт.

4 зел.

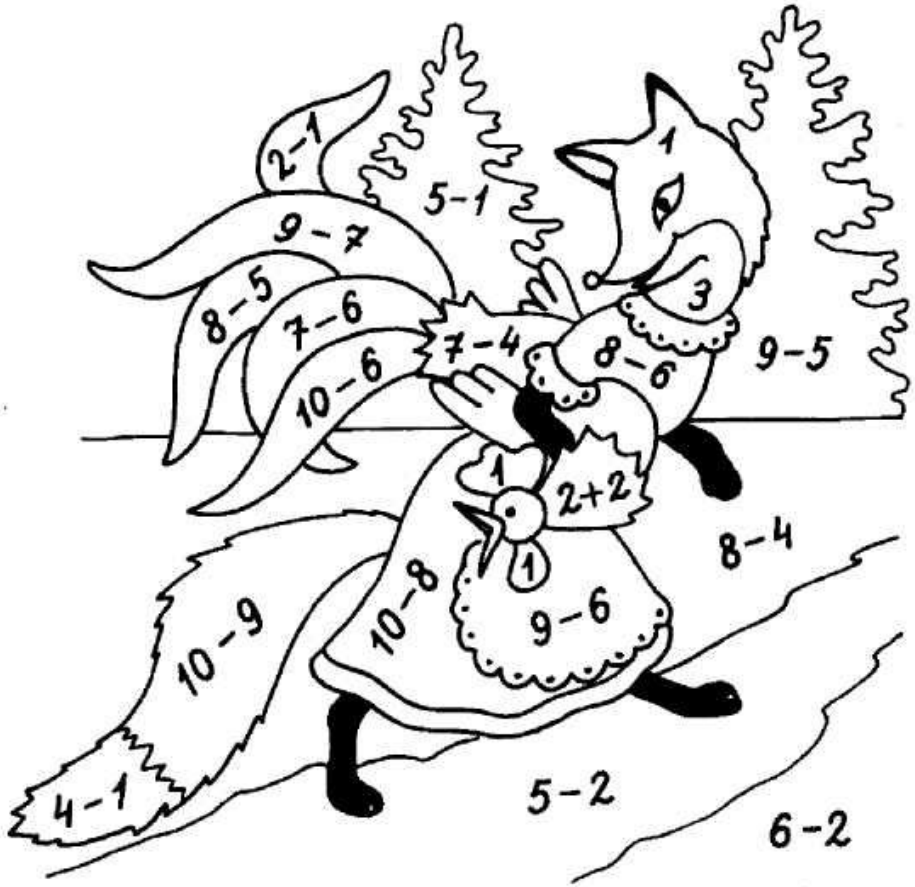

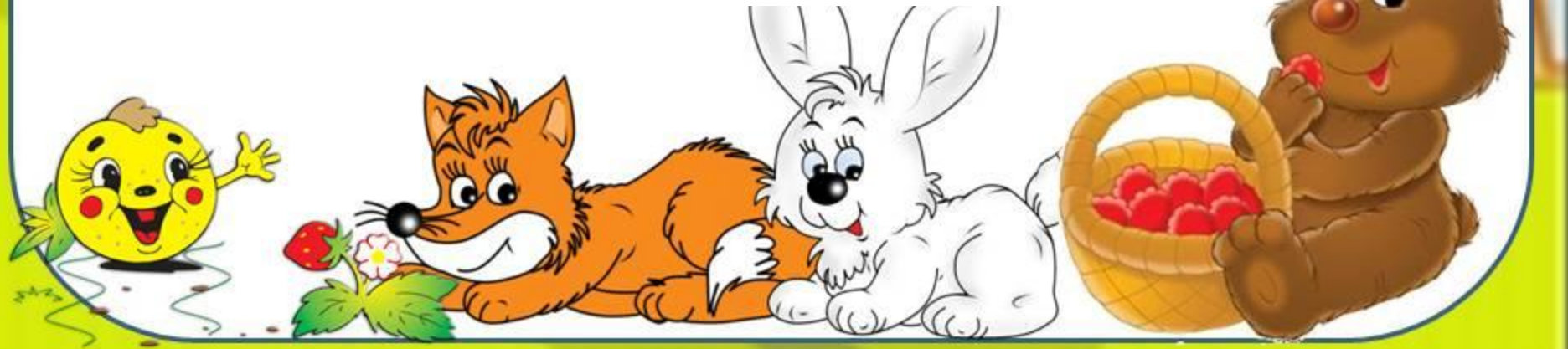

1.

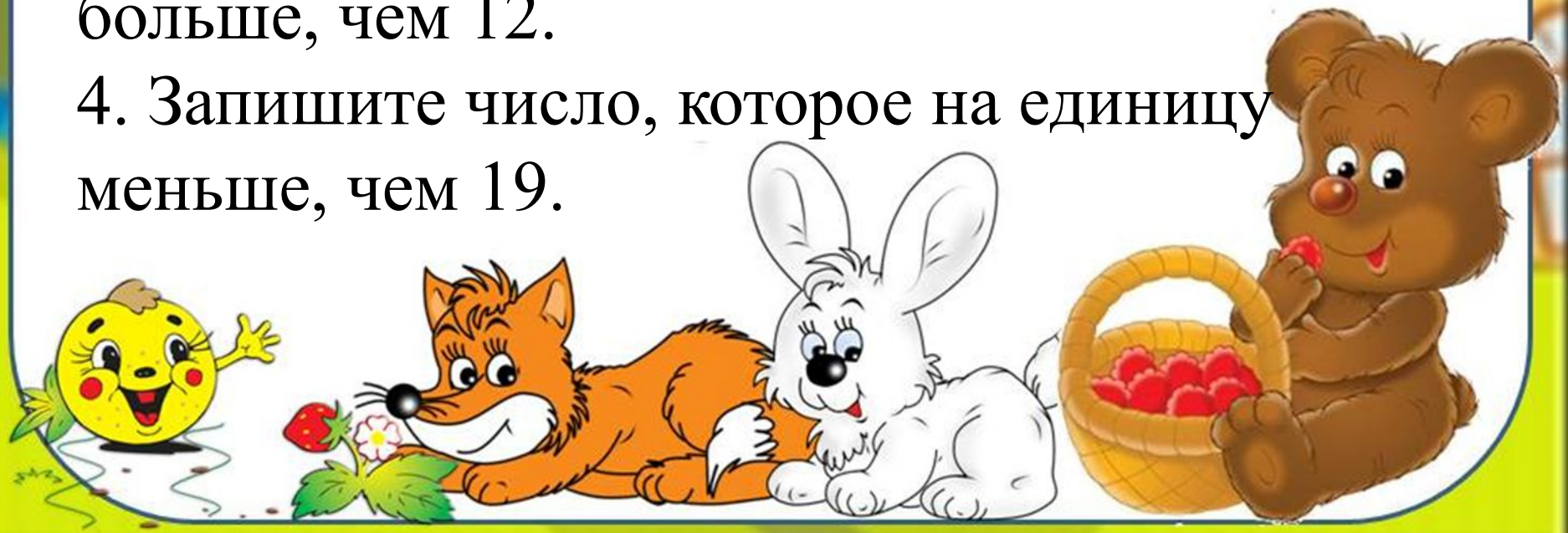

Запишите число, состоящее из 1десятка.

2. Запишите число, состоящее из 1десятка и 6 единиц.

3. Запишите число, которое на единицу больше, чем 12.

4. Запишите число, которое на единицу меньше, чем 19.

Разложи числа на слагаемые

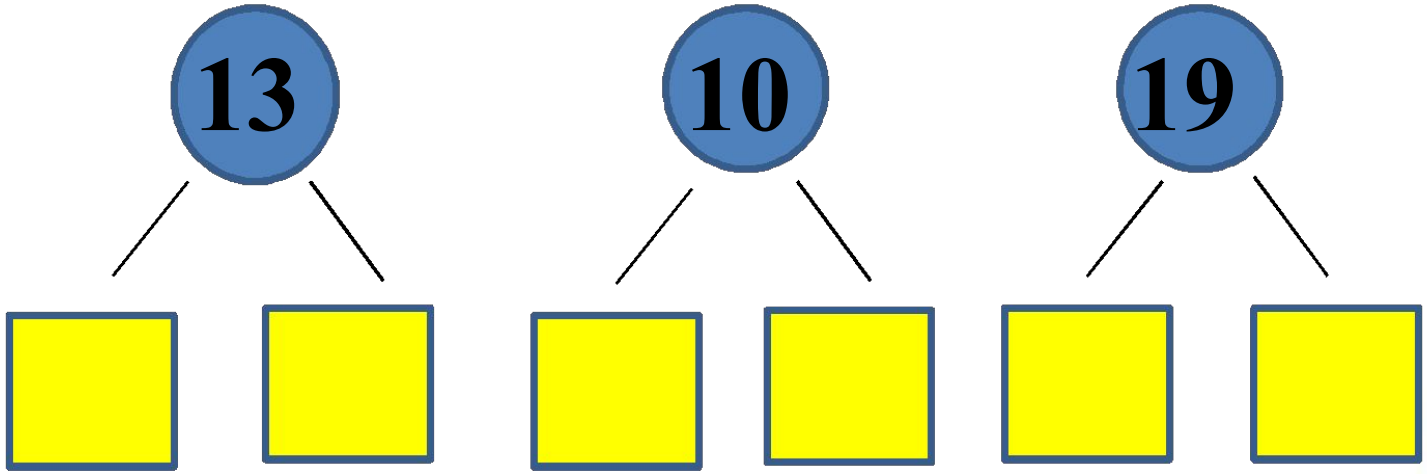

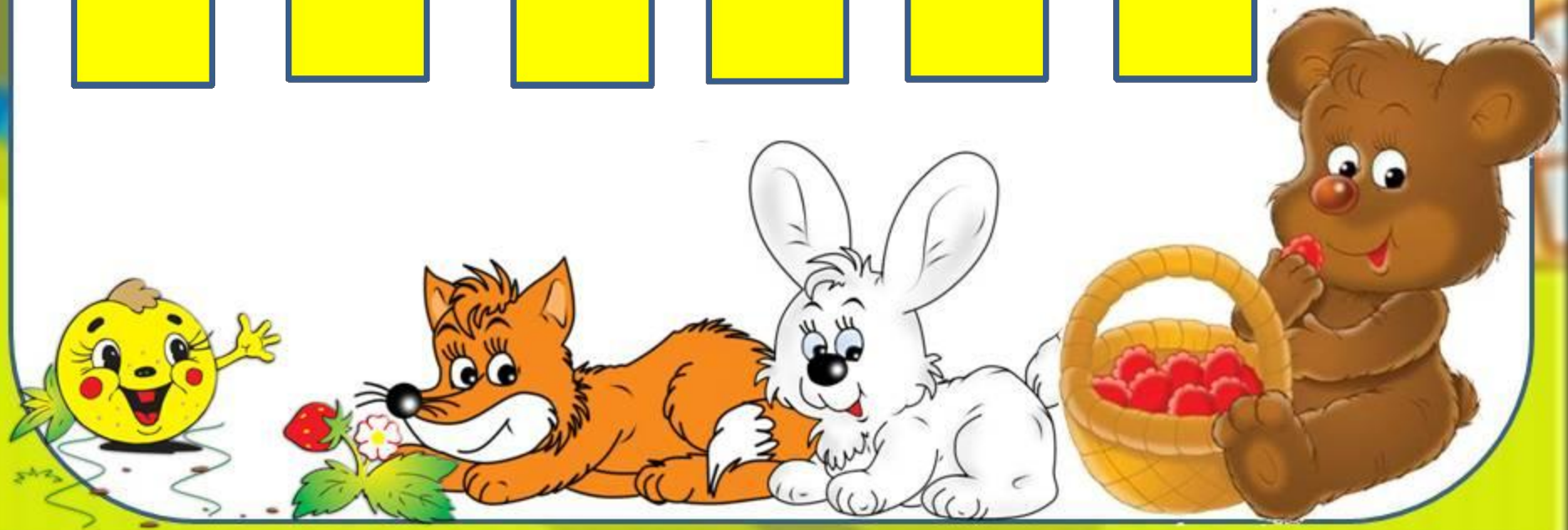

Весёлый счёт

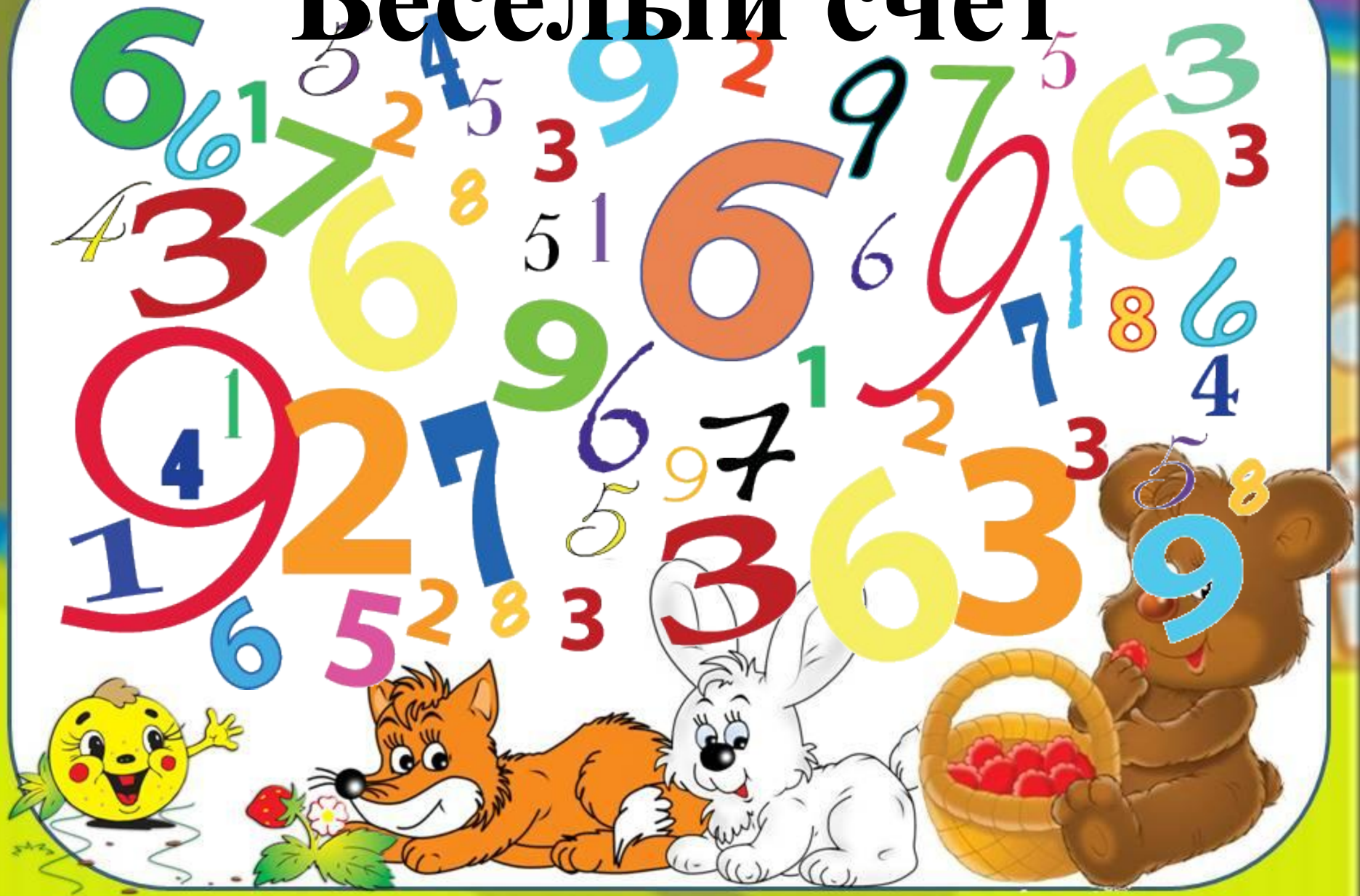

Сосчитай до 20.

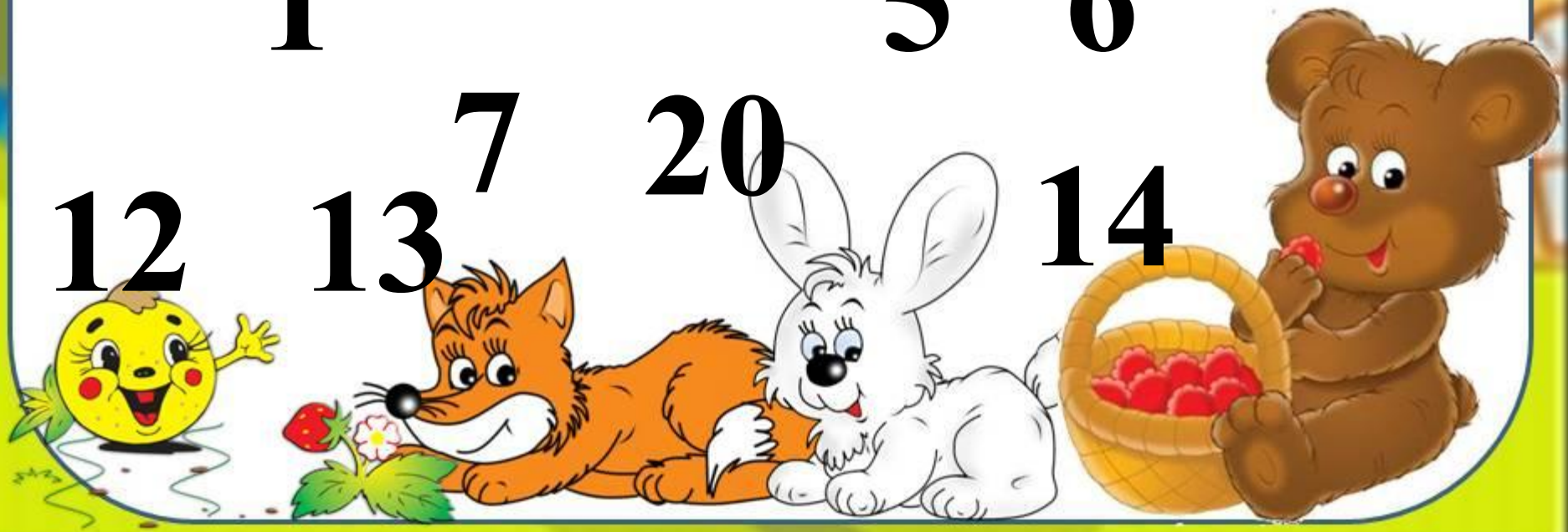

8 9 10 4 15 2

3 17 18 19

11

16

1 5 6

7 20

12 13 14

Впиши недостающие числа.

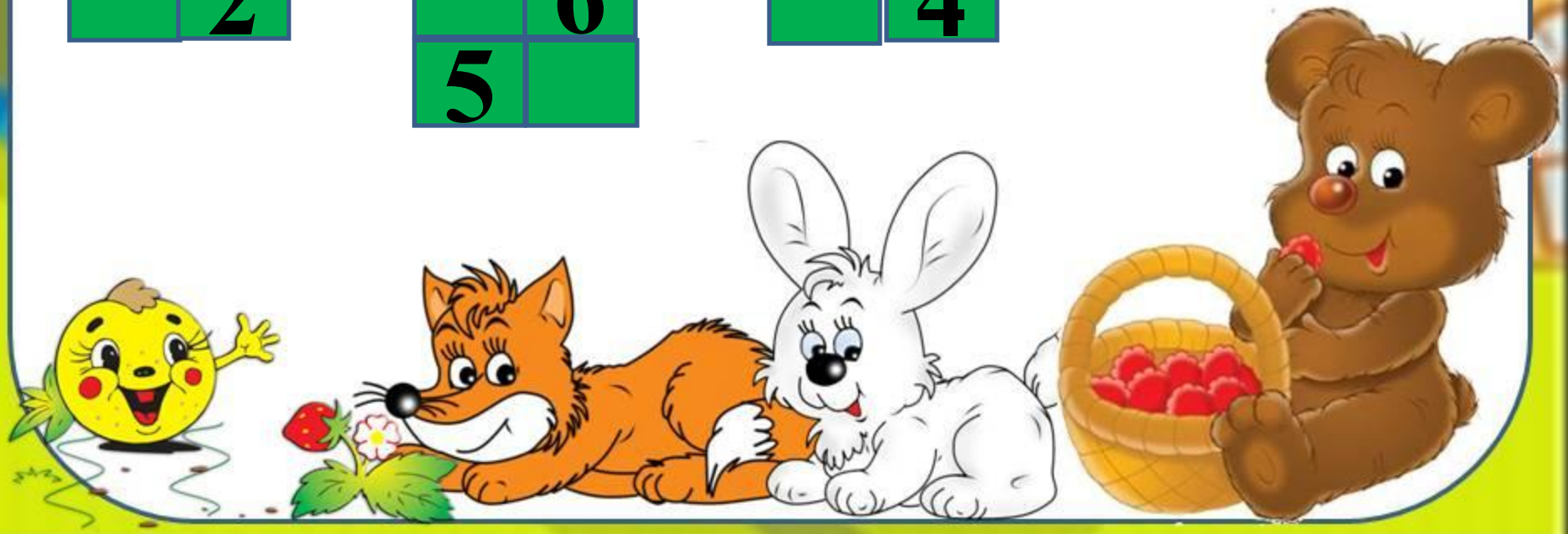

4	
1	
	2

6	
4	
	6
5	

5	
2	
	4

Соедини числа.

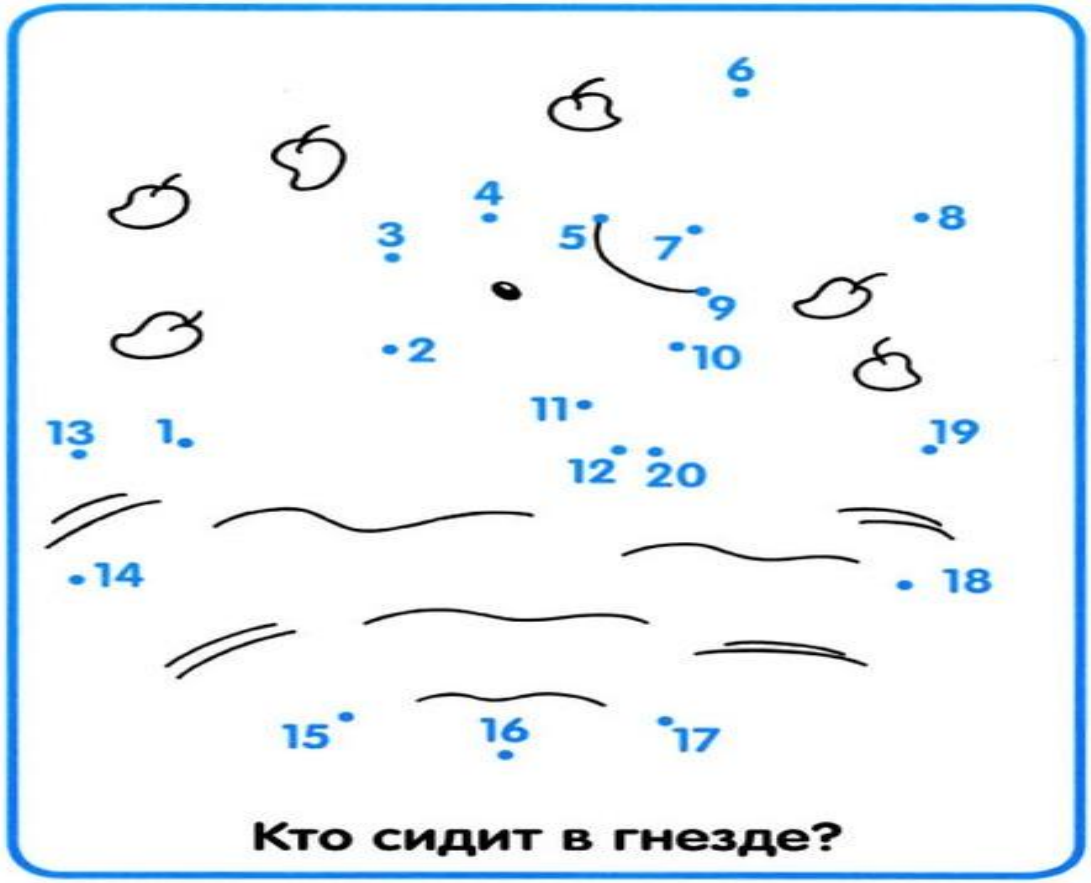

http://www.liveinternet.ru/users/maknika/

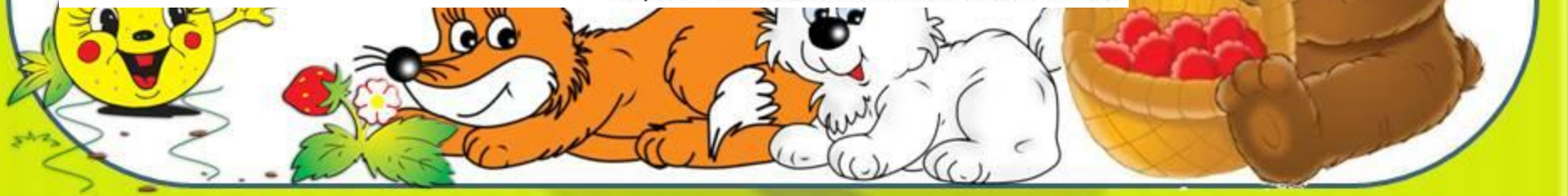

Соедини число с картинкой.

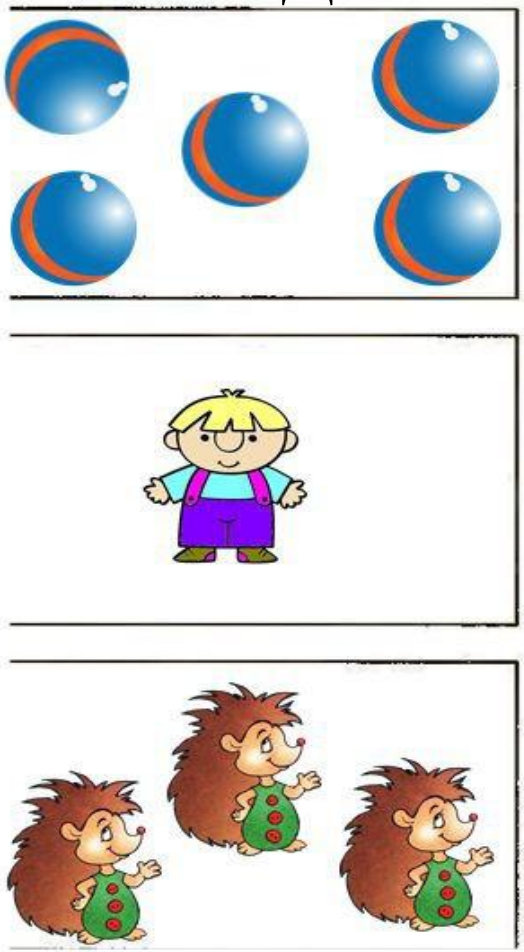

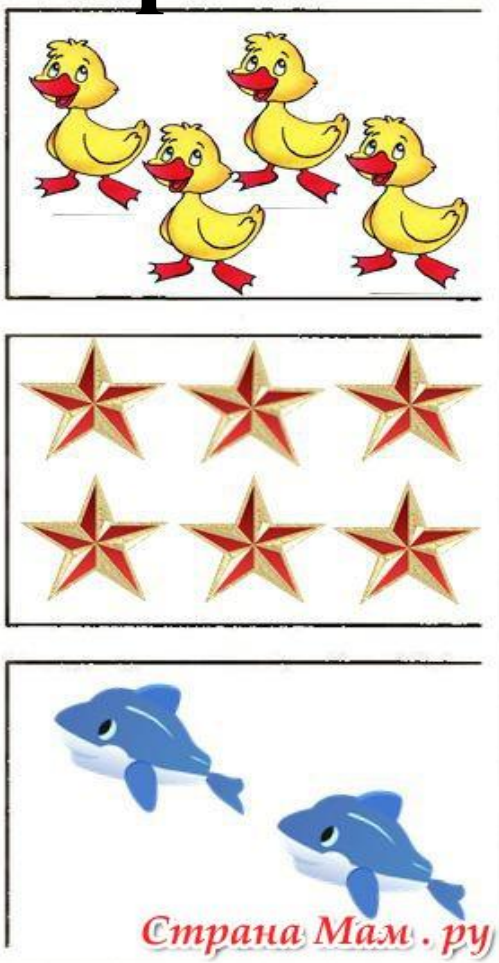

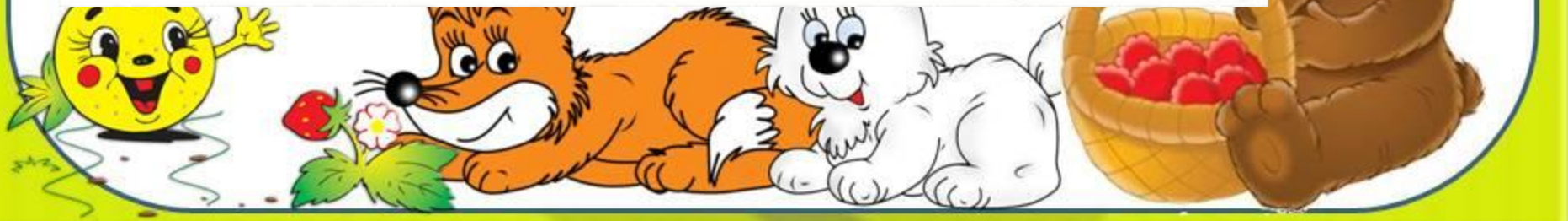

1

2

3

4

5

6

Сосчитай цепочку.

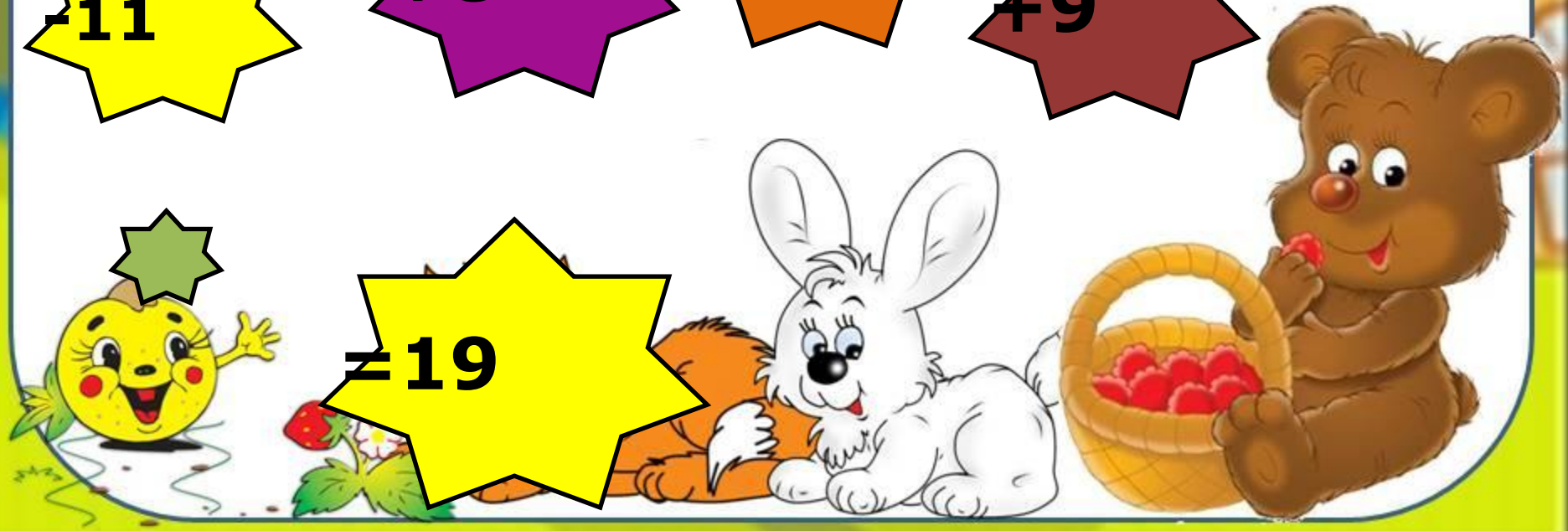

19

-5

-4

+2

-7

+6

-11

+8

+2

+9

=19

Решите примеры.

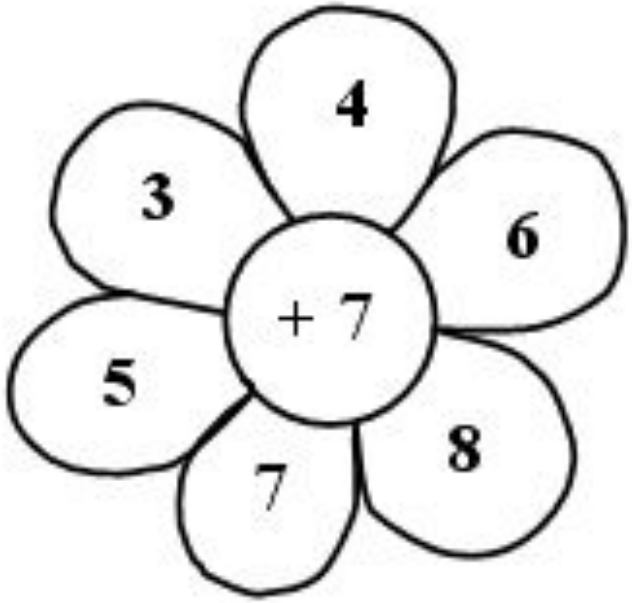

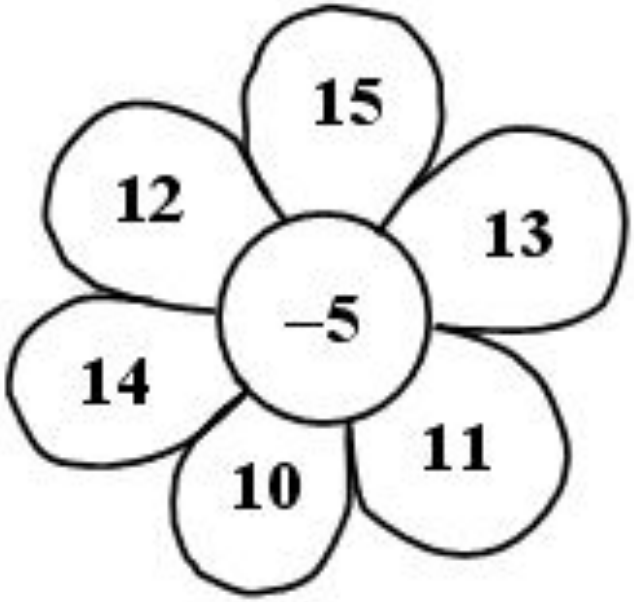

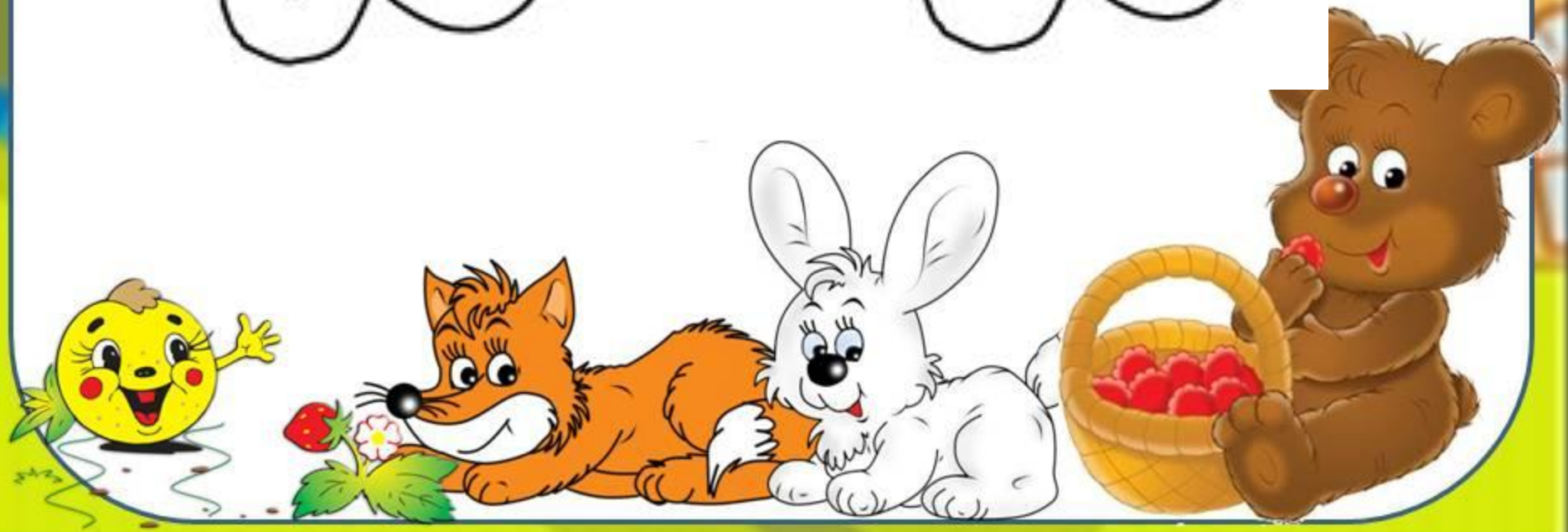

Молодцы, ребята!

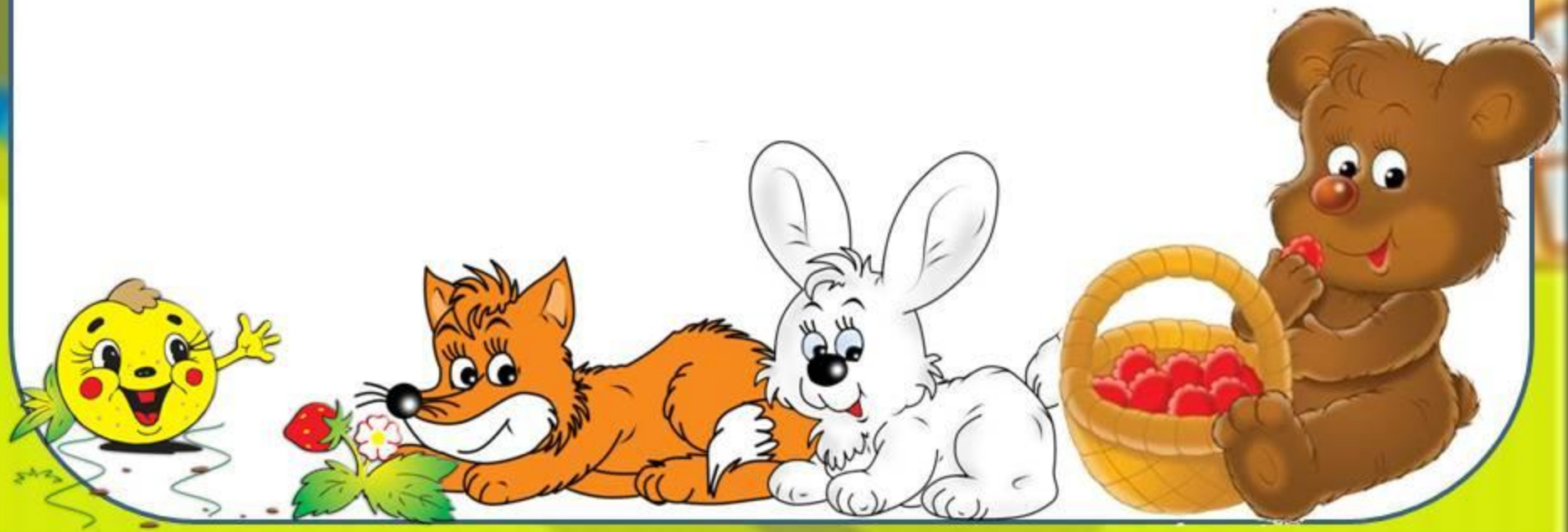