Математика
2 класс

Тема урока: « Конкретный смысл действия умножения», закрепление.

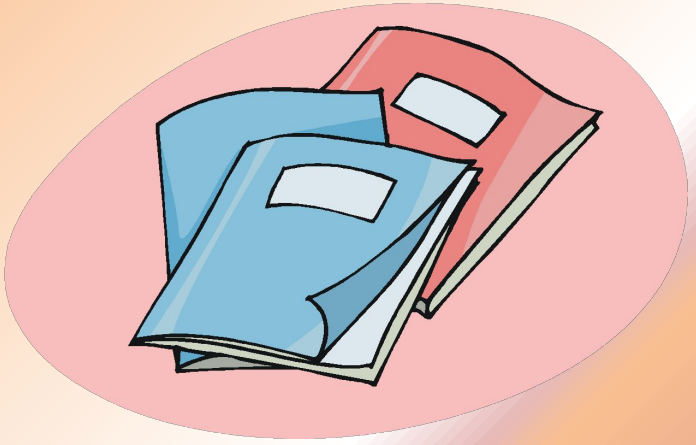

Мамонтова Галина Николаевна
учитель начальных классов
МОУ СОШ №8
Левокумского района

Цели урока

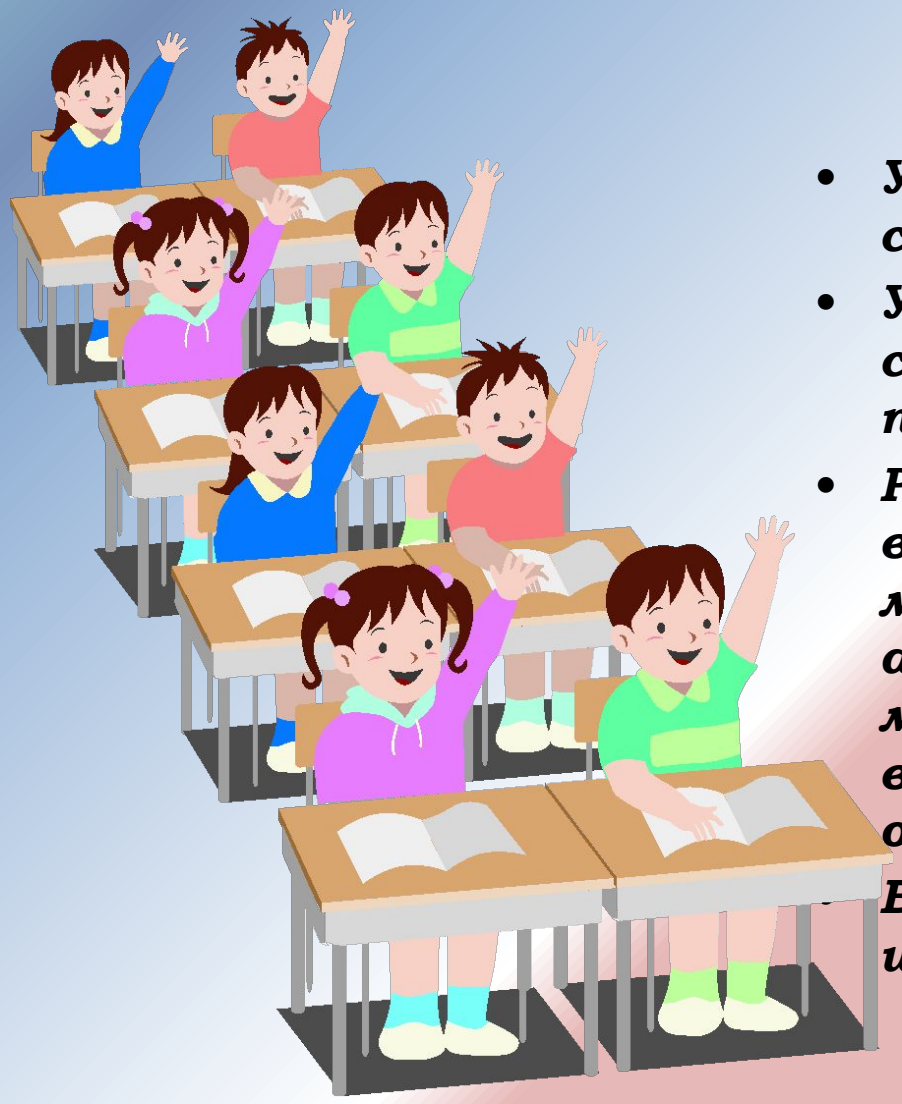

- ***Углубить знание конкретного смысла действия умножения.***
- ***Учить проводить исследования, составлять и решать задачи, примеры, тесты.***
- ***Развивать навыки устных вычислений, память, математическую речь, аналитико-синтетическое мышление, умение ставить вопросы и находить на них ответы.***
- ***Воспитывать познавательный интерес у учащихся.***

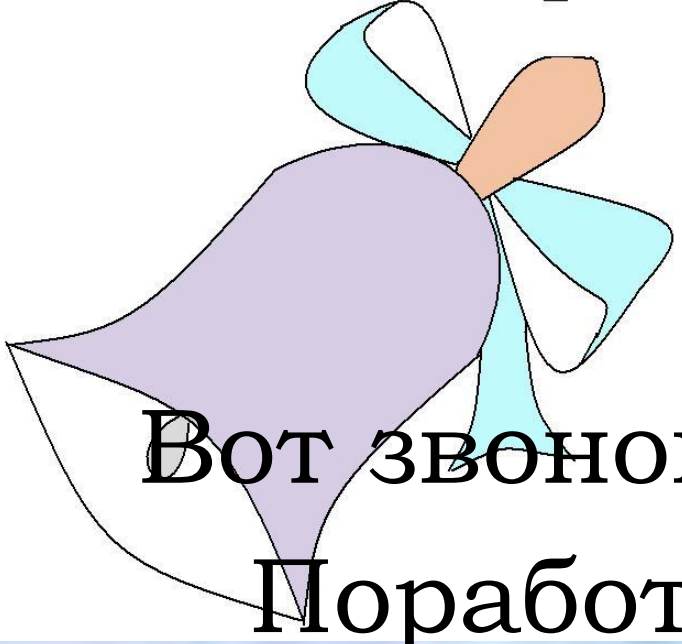

Вот звонок нам дал сигнал:
Поработать час настал.
Так что время не теряем
И работать начинаем.

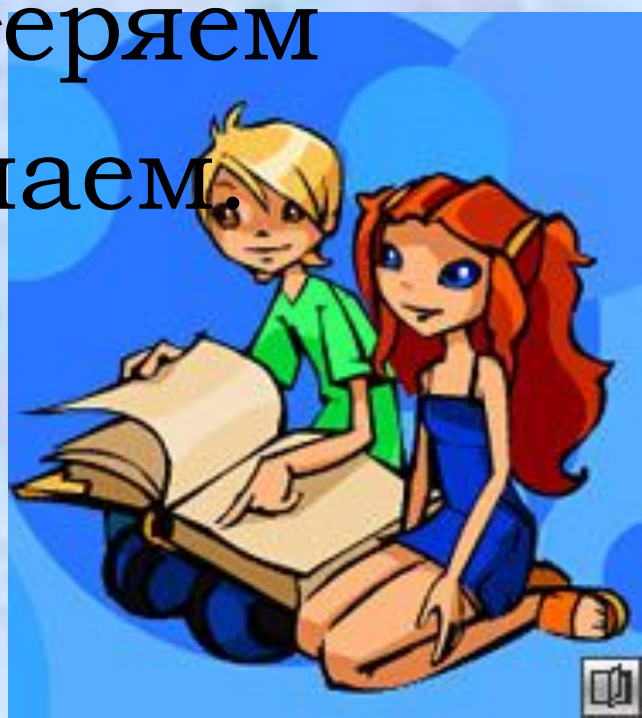

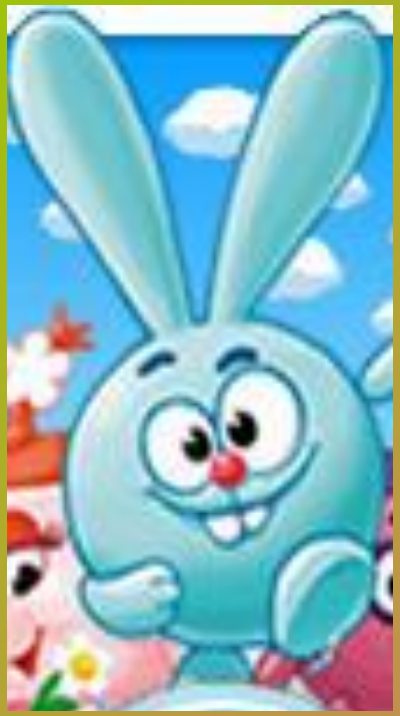
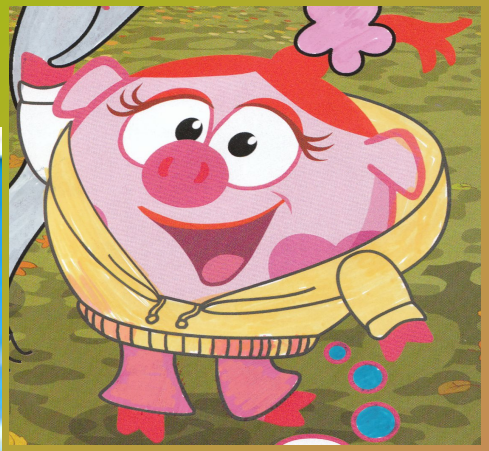
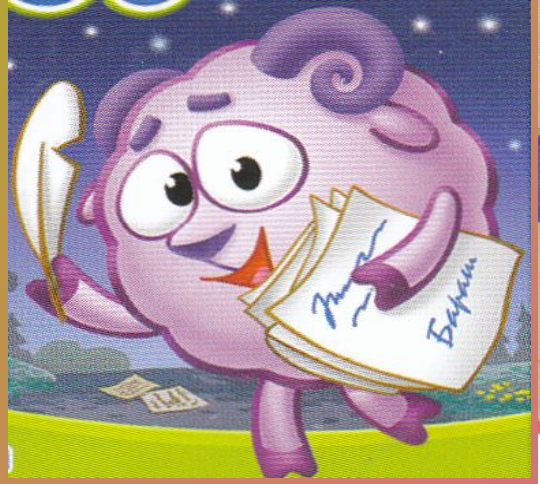
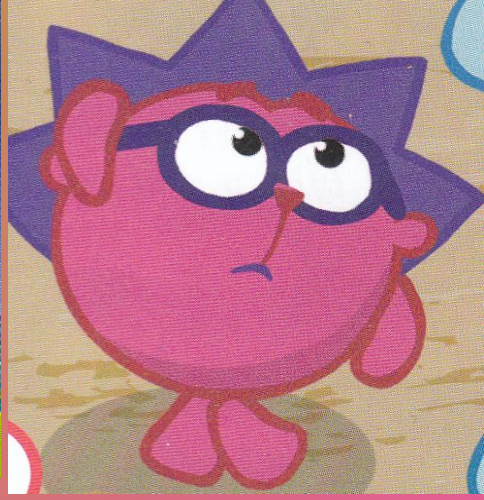
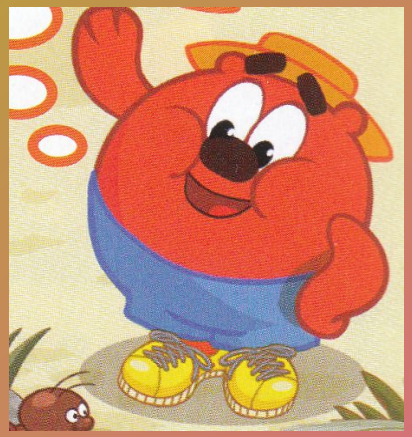
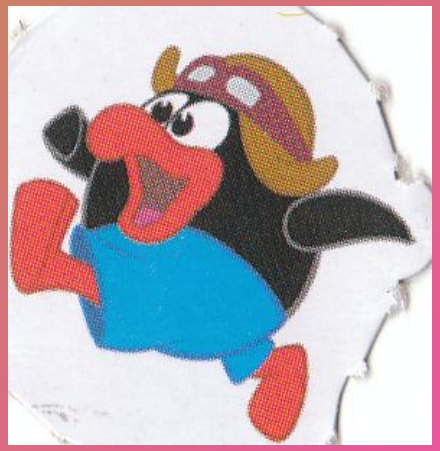
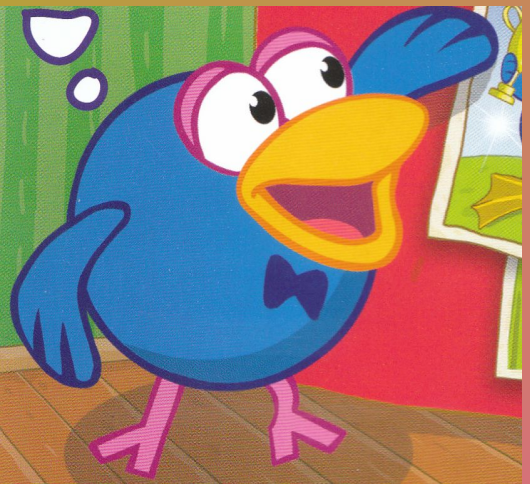
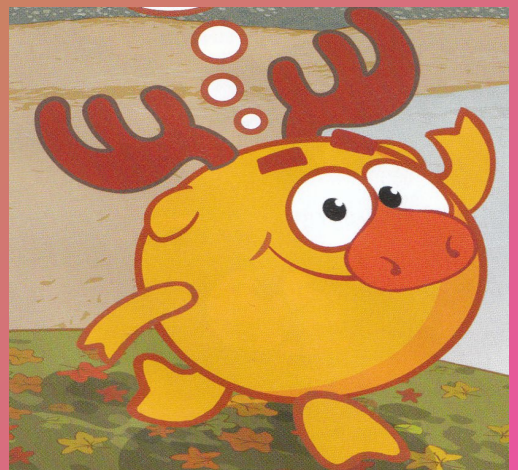
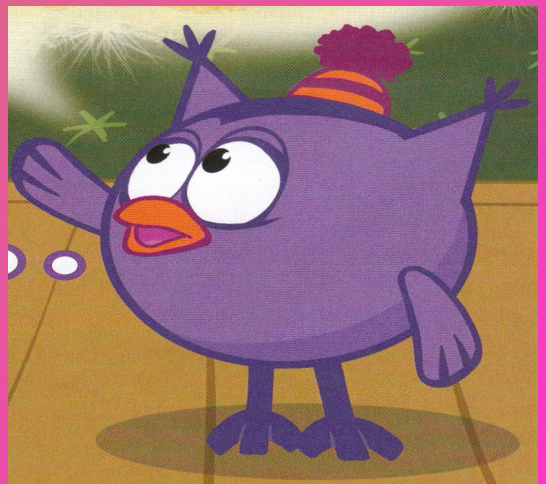

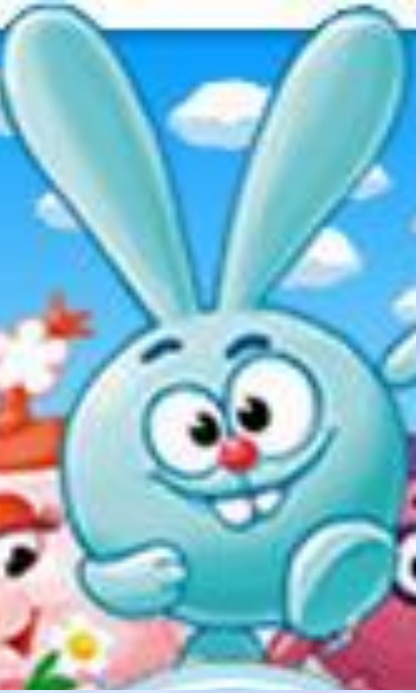

В 1 корзине – 10 ябл.
В 4 корзинах - ? ябл.

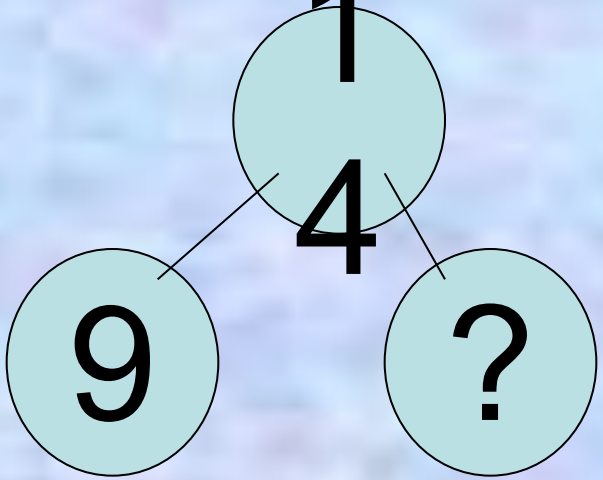

6+6+6=

5+5+5+5=

Прочитай и реши математические выражения

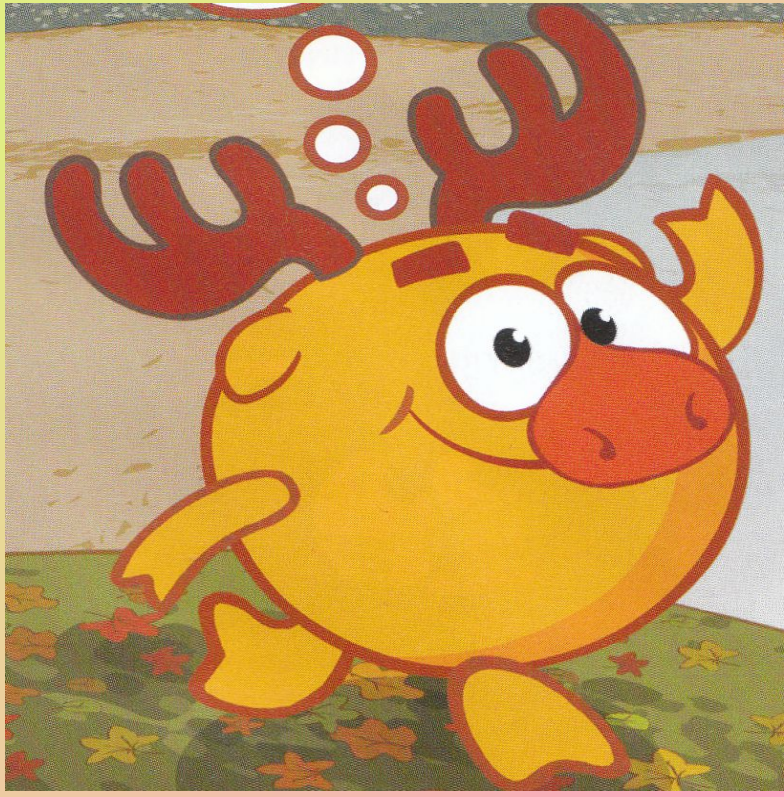

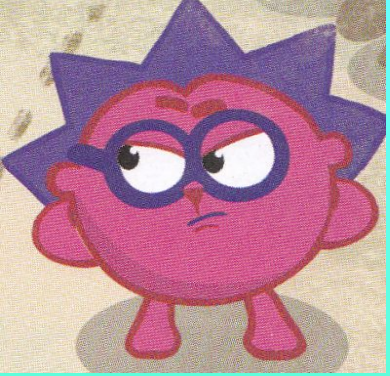

8 x 2 = 16

50+ 25 = 75

- 2 x 8 =16
- 3 x 10=20
- 3 x 7 =21
- 3 x 6 =18
- 3 x 4 =8

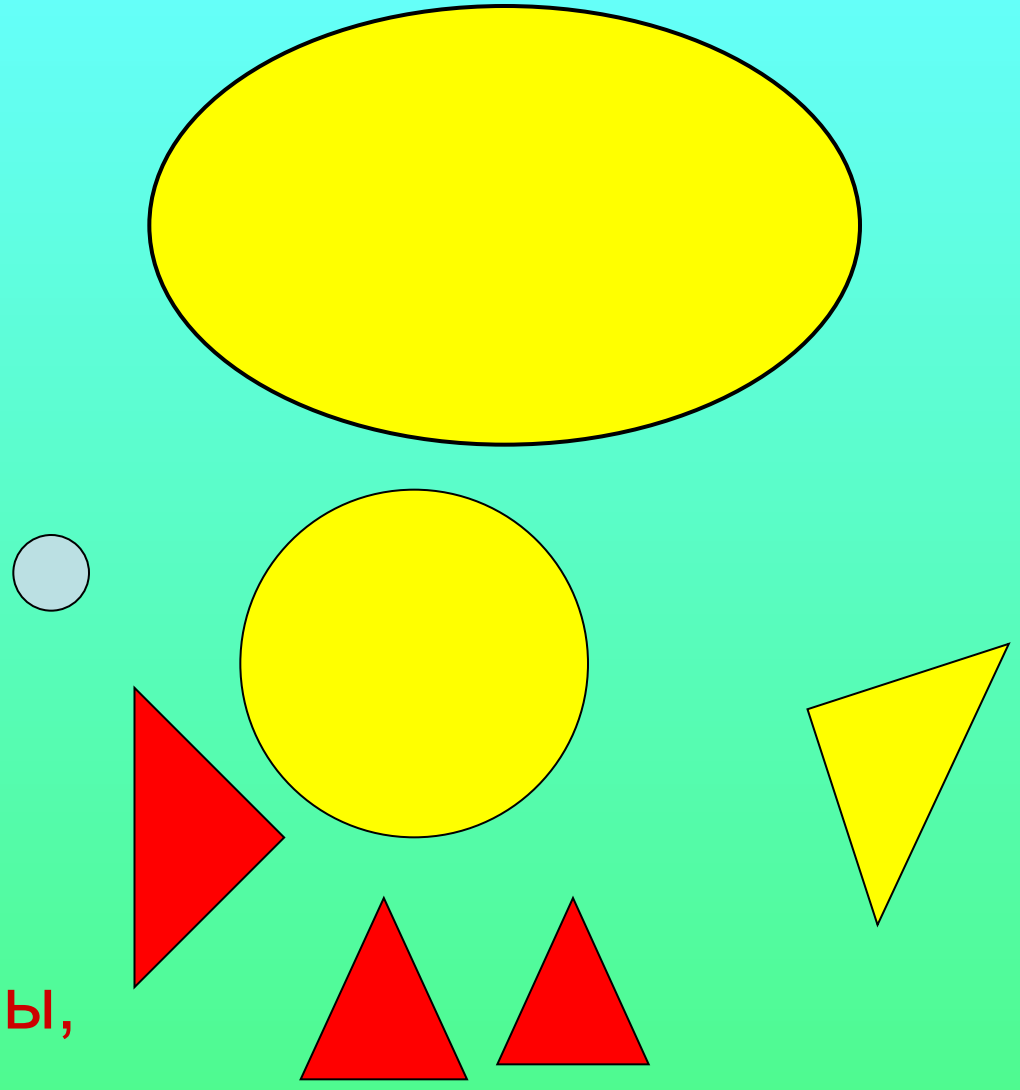

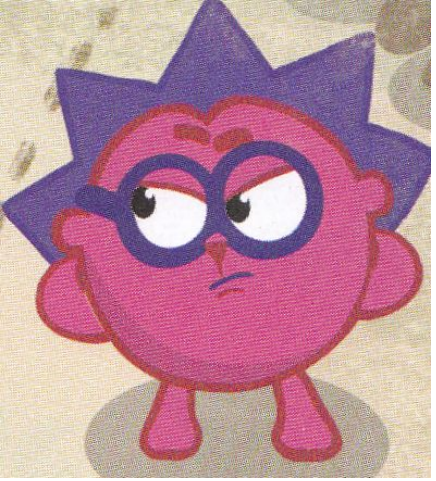

- Исследуйте примеры,
- геометрические фигуры

Работа по парам

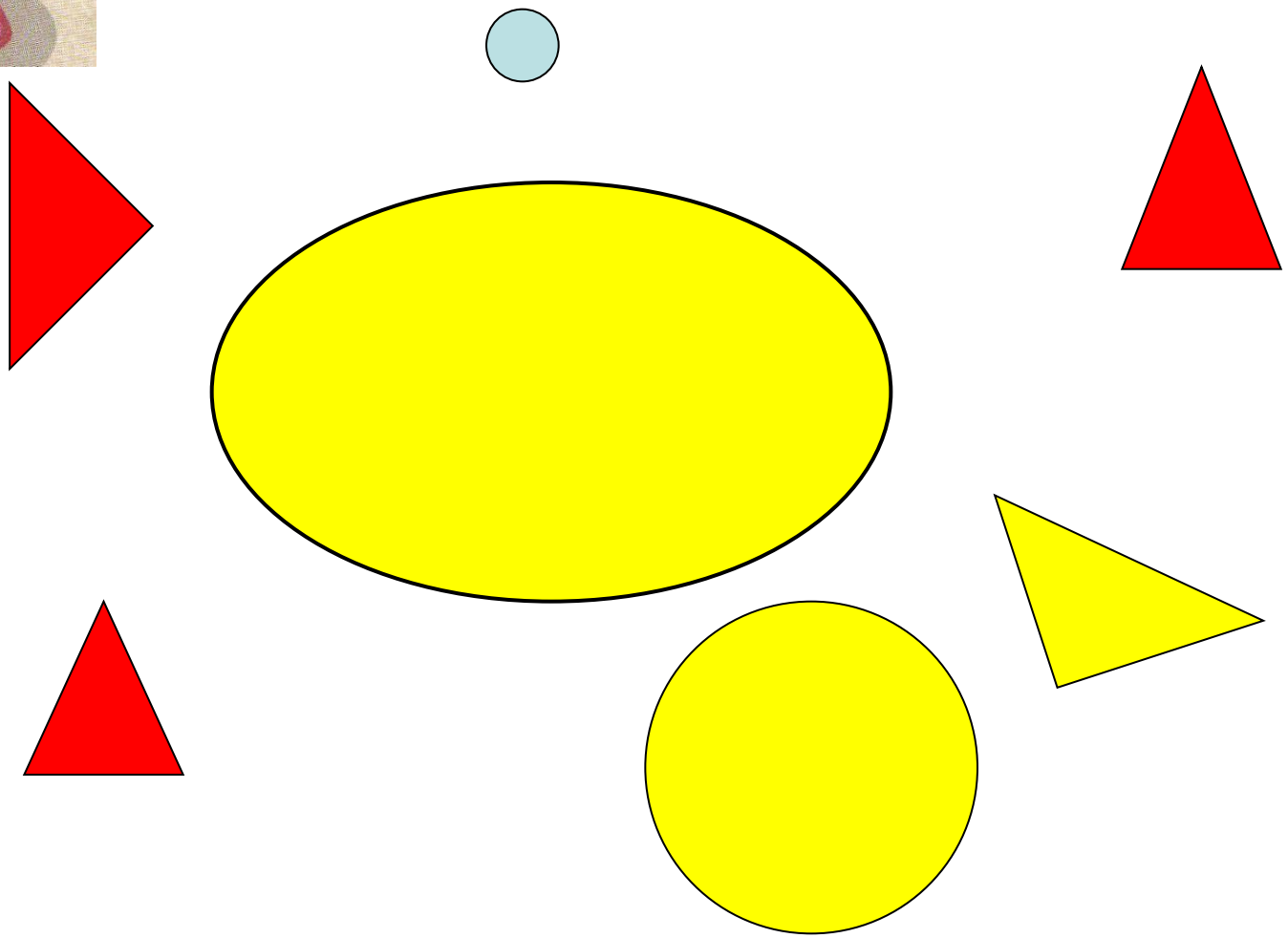

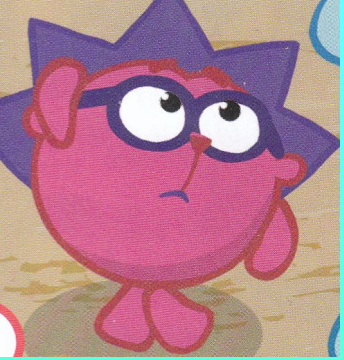

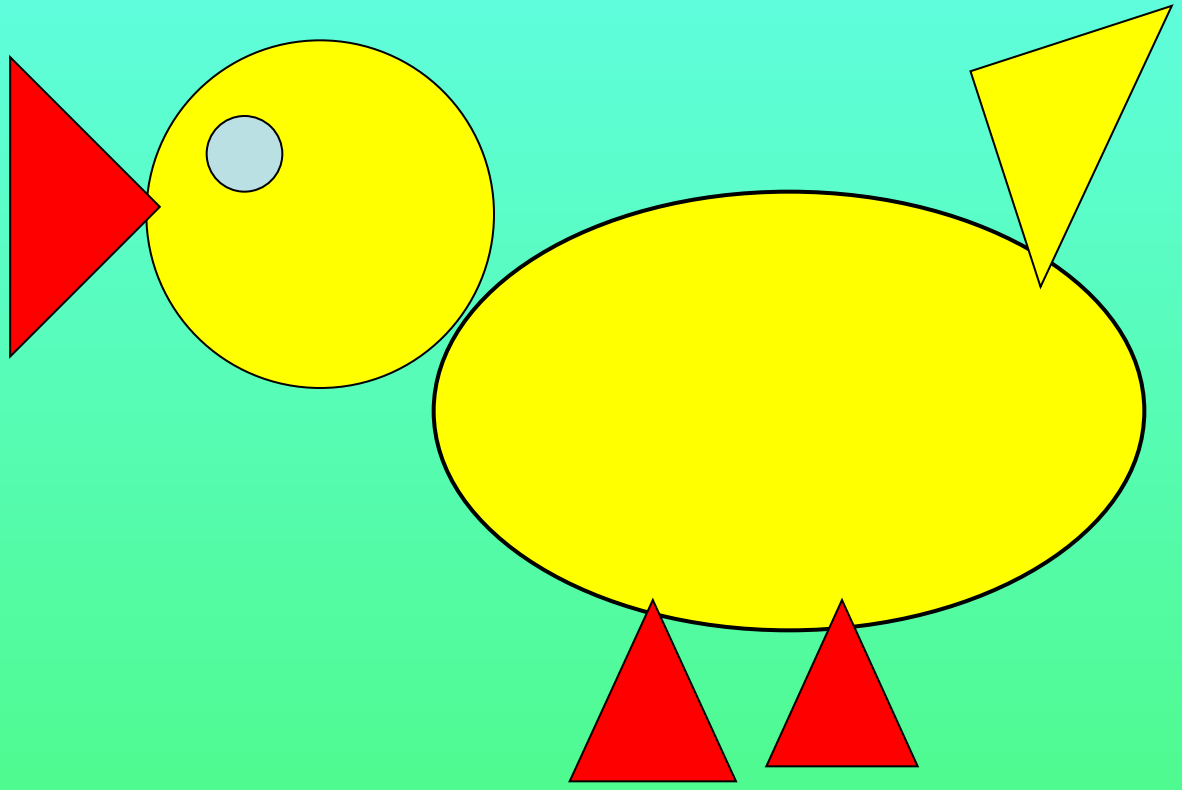

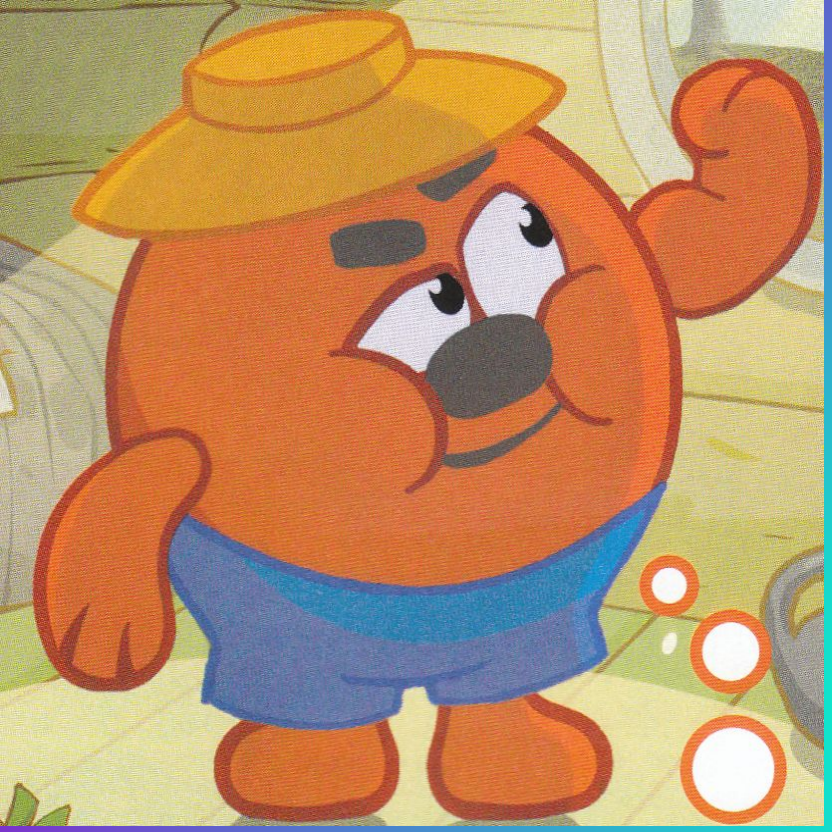

физминутка

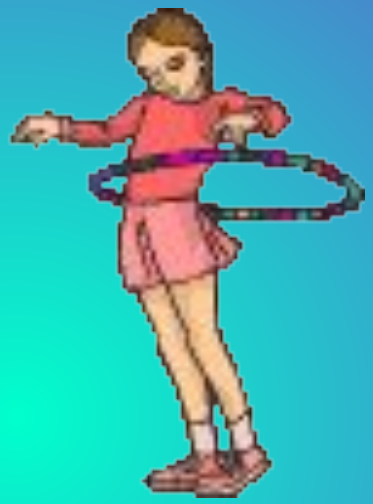

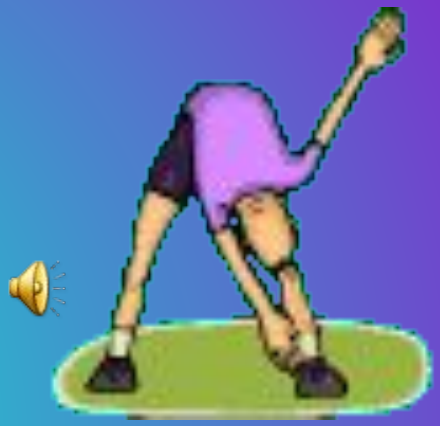

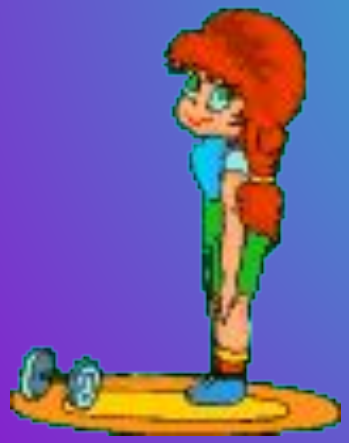

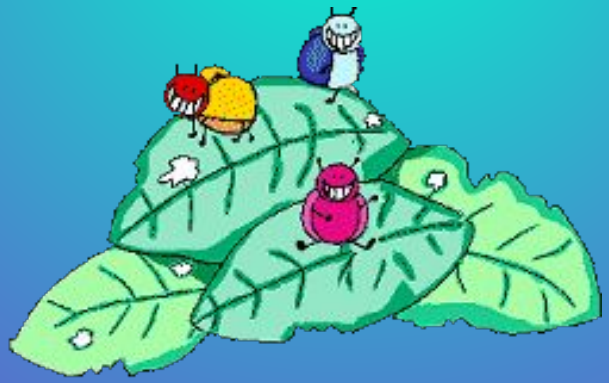

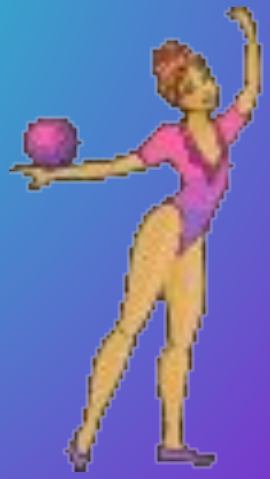

Работа в тетради

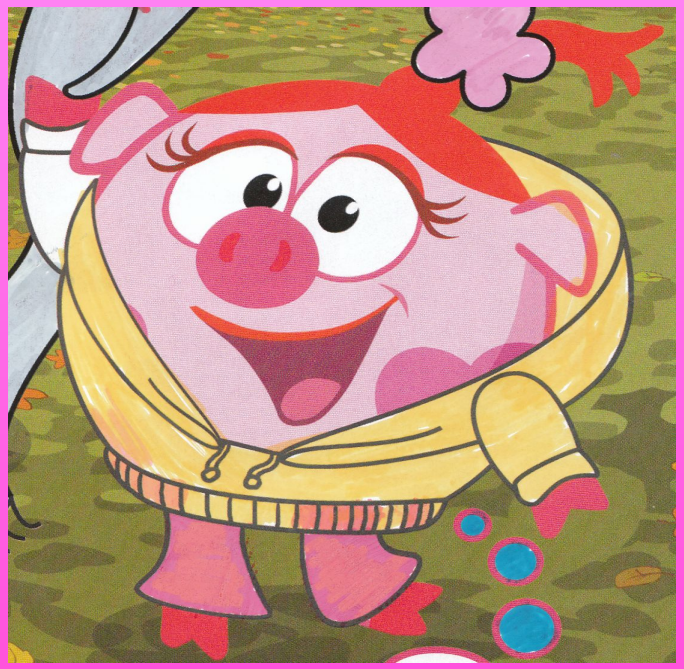

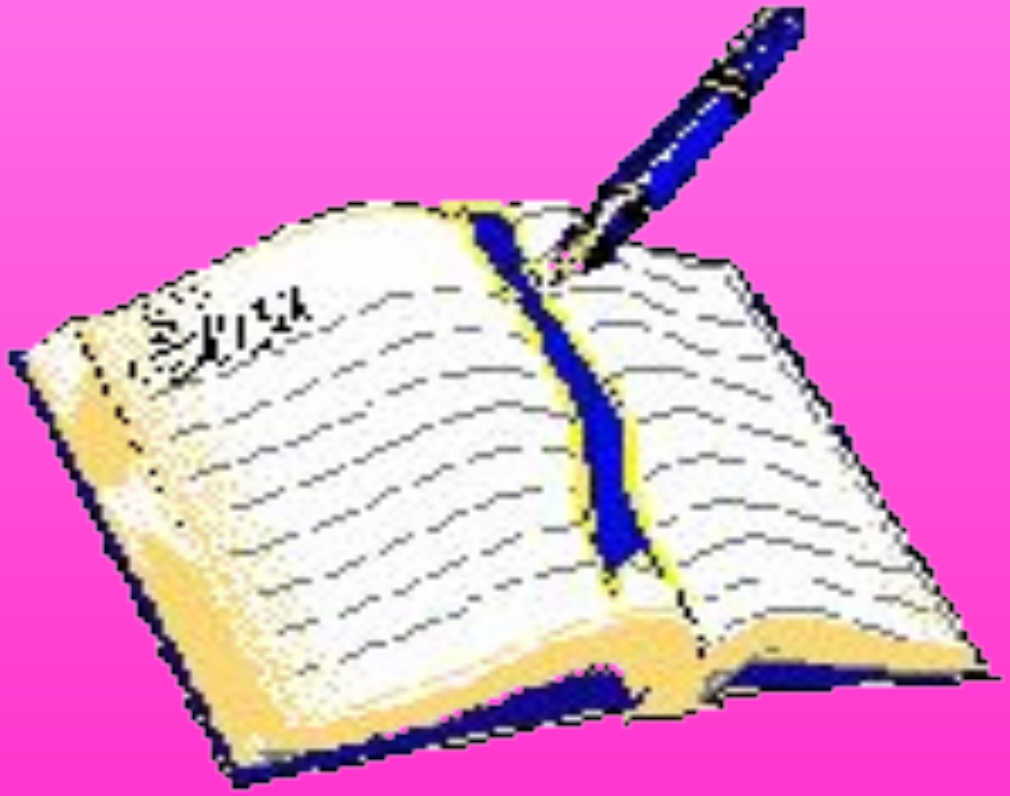

12 марта.
Классная работа.

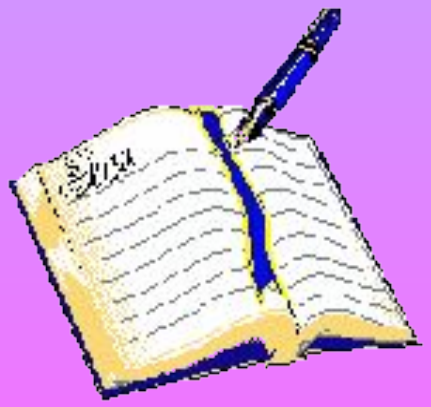

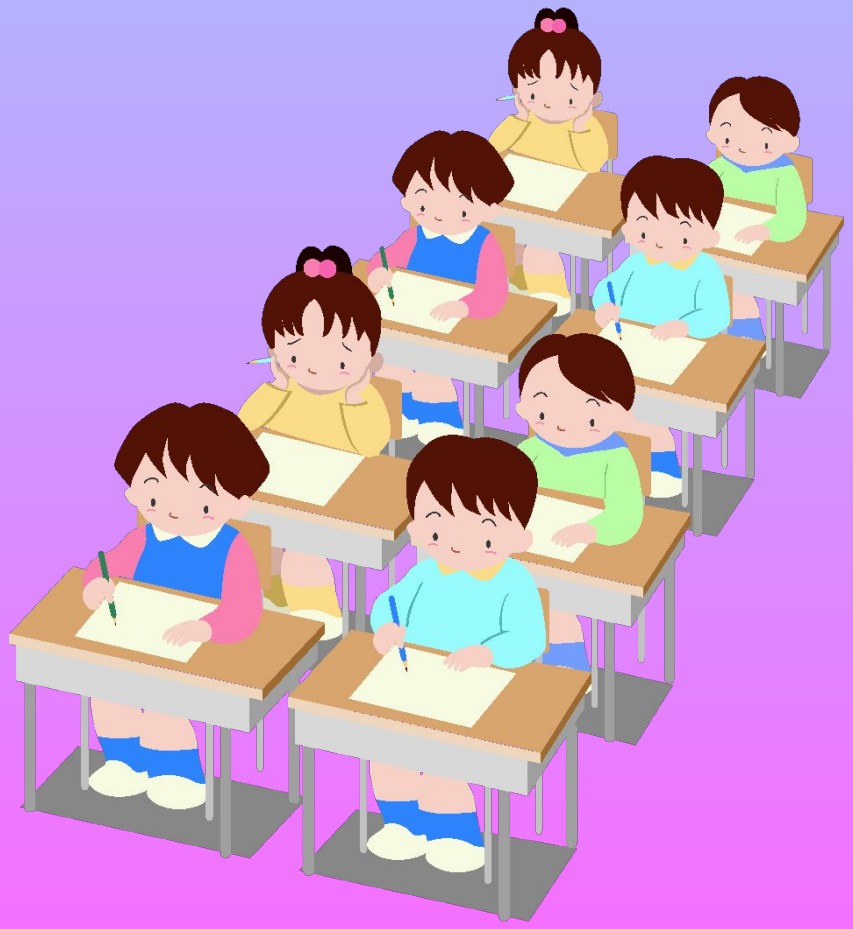

Каллиграфическая минутка

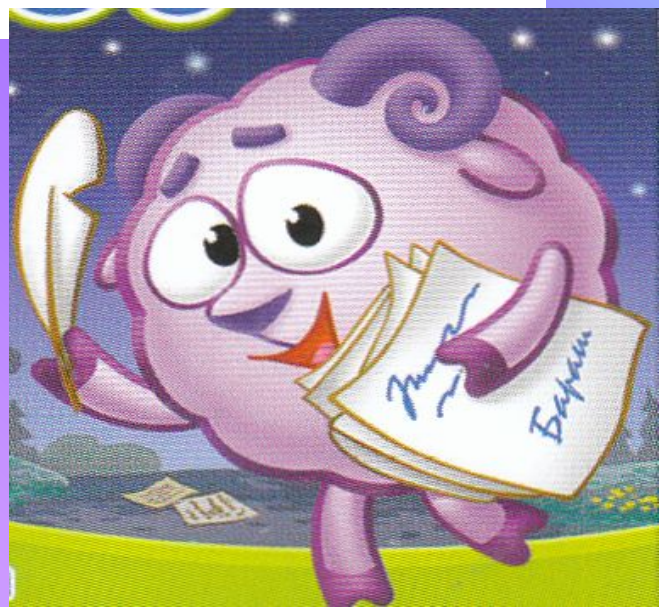

2222222

2222222

Каллиграфическая минутка

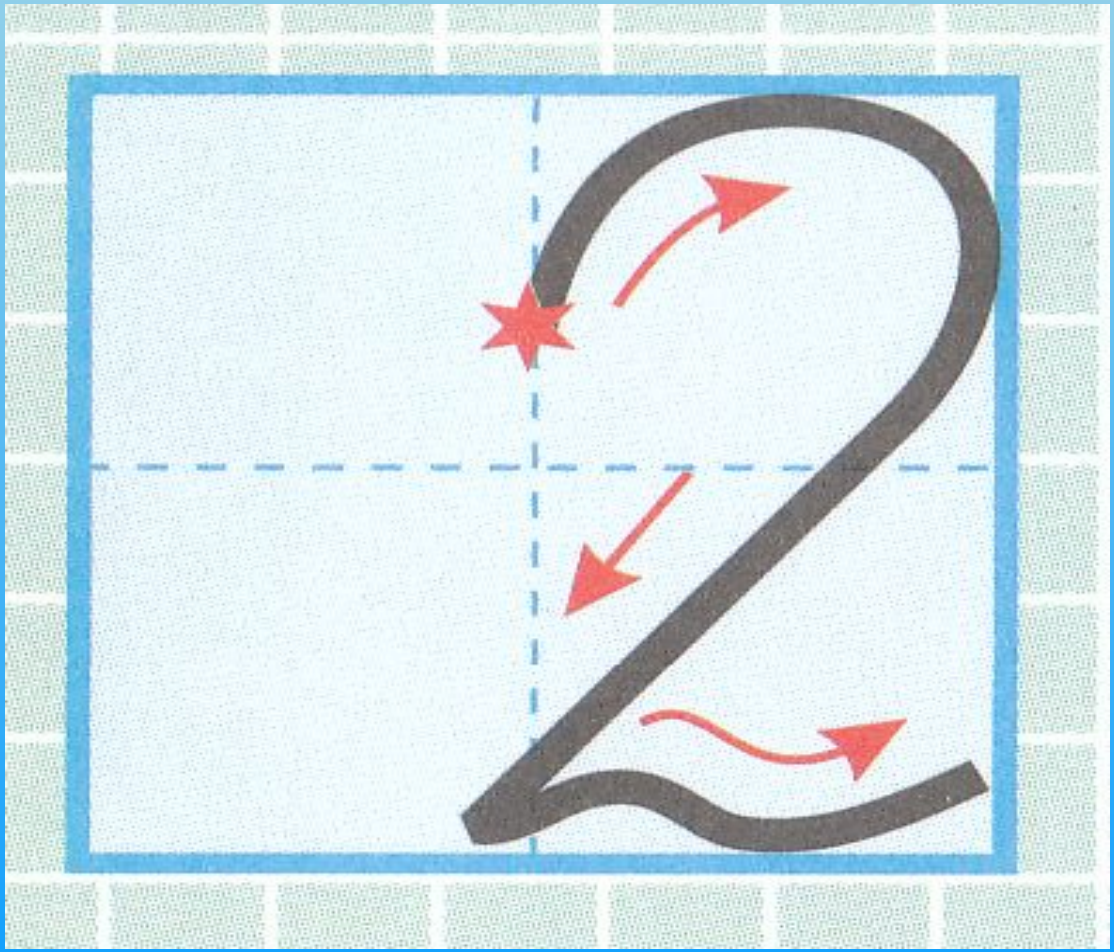

Задача

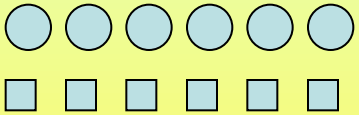

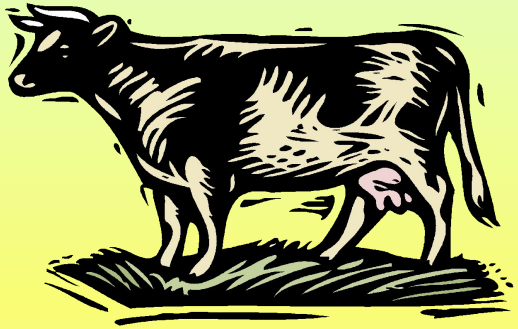

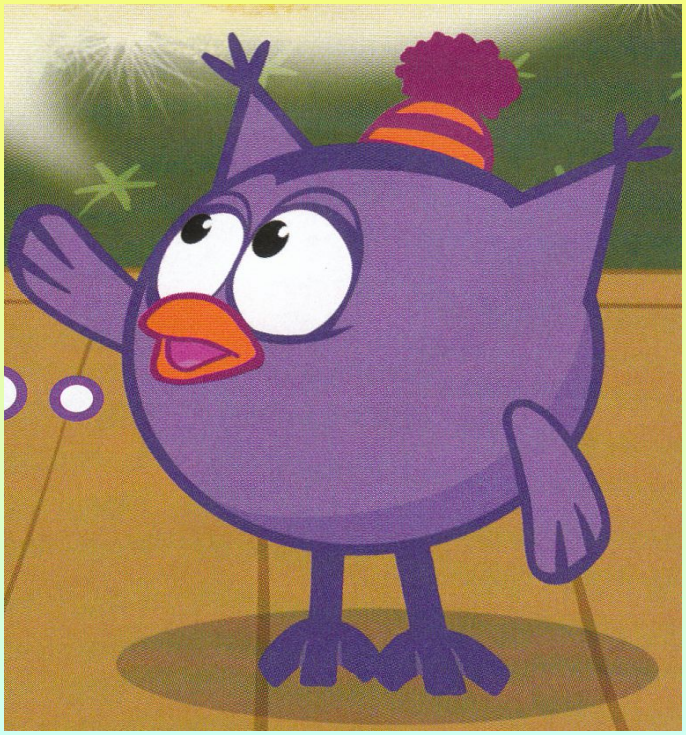

Работа с тестами №1- устно.

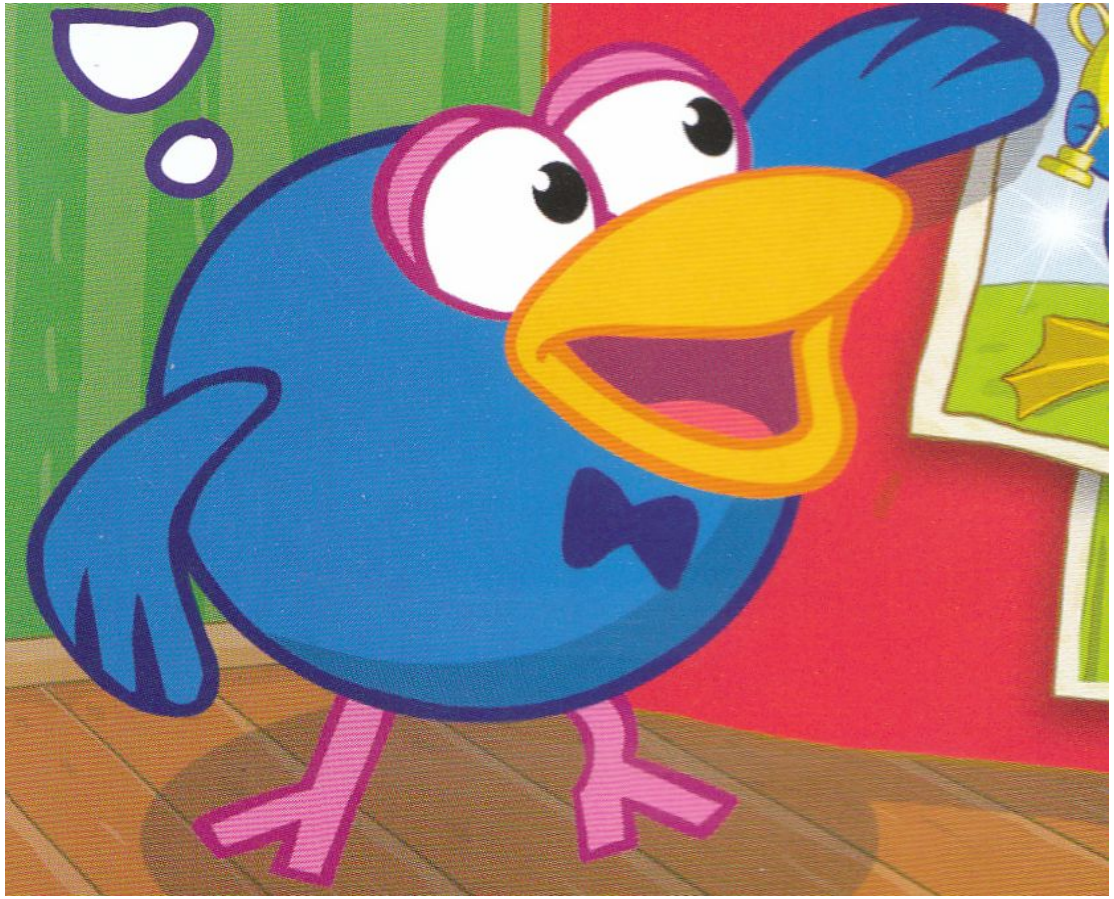

Ребята, перед вами проблема!
Исследуйте примеры и решите её!

Работа с учебником

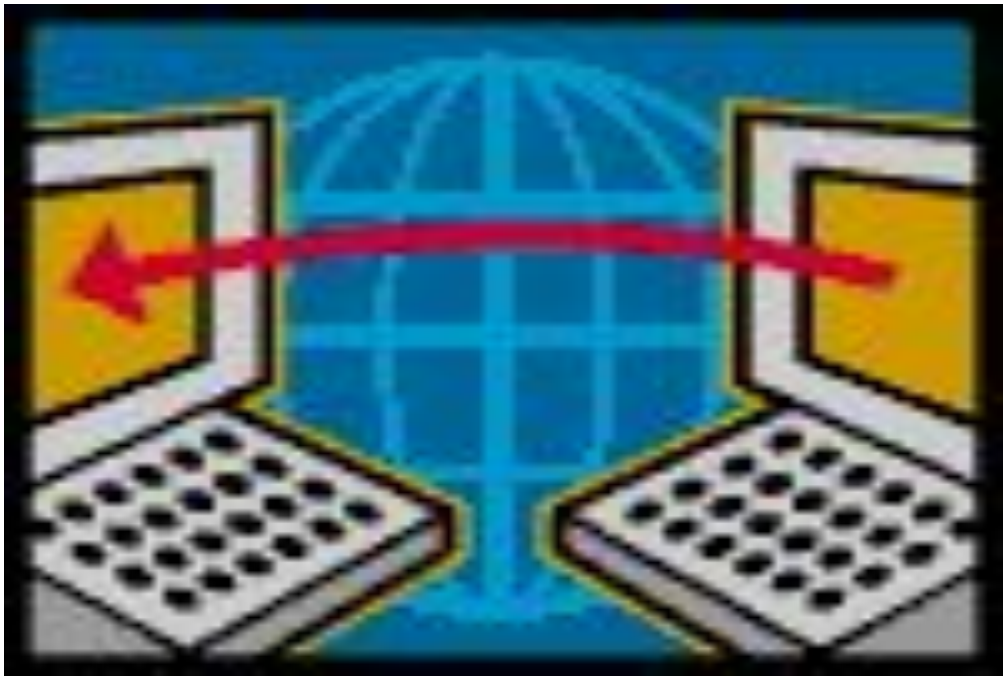

- С. 43 № 2 - задача

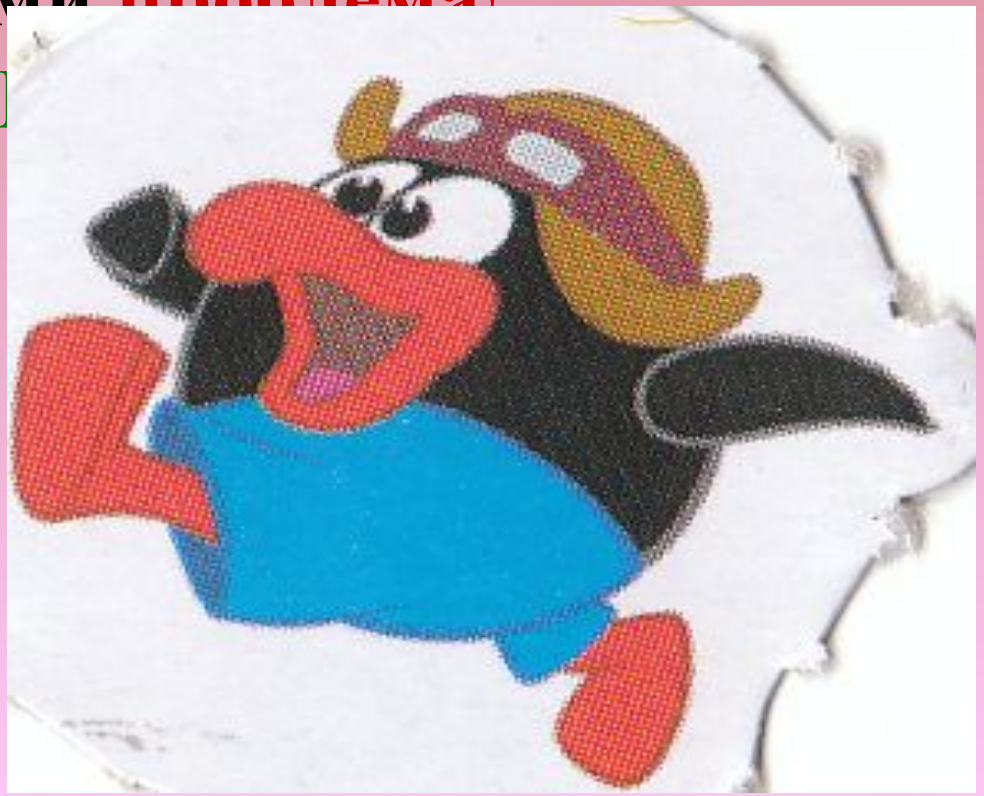

Работа с тестами №2-письменно.

Ребята, перед вами проблема!

Исследуйте ПРЯ

и решите её!

ТЕСТ

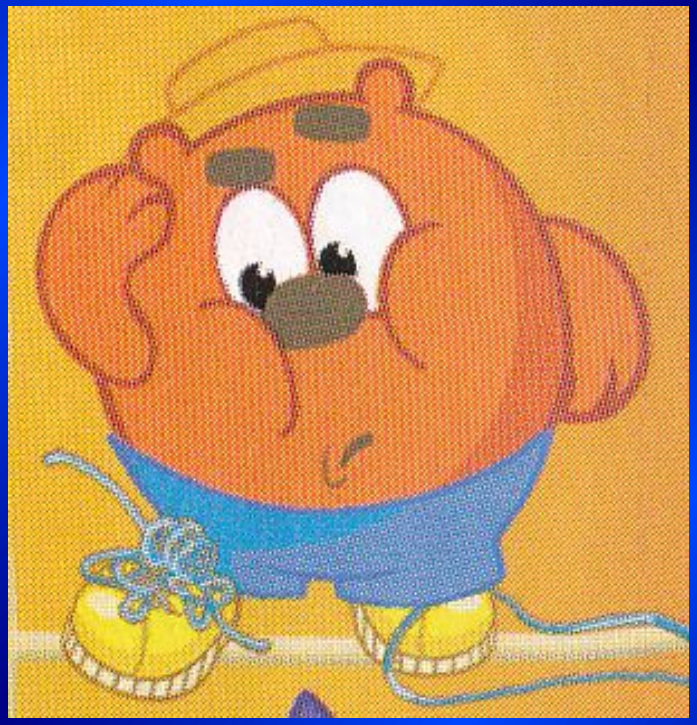

1. 2 * 9 = 18
   А) +
   Б) х
   В) -

2. 7 +7 +7+ 7
   А) 7 х 4
   Б) 7 х 7
   В) 4 х 7

3. В одном аквариуме 10 рыбок. Сколько рыбок в 3 аквариумах?
   А) 13
   Б) 7
   В) 30

ТЕСТ

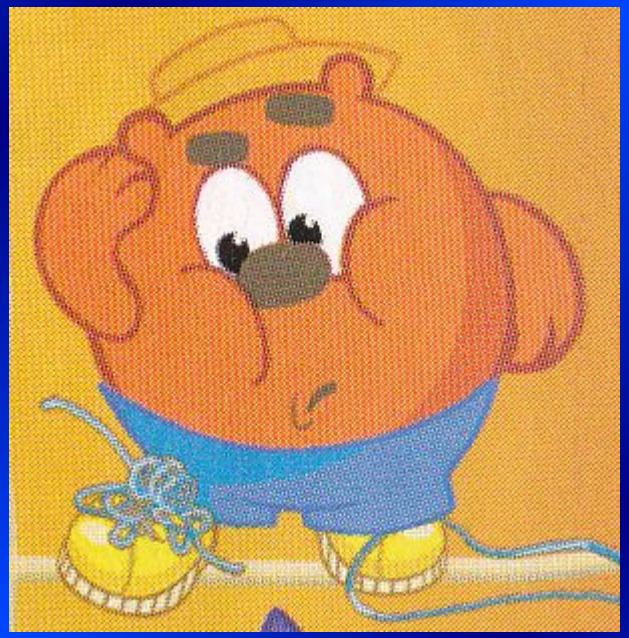

1. 2 * 9 = 18

А) +

(Б) x)

В) -

2. 7 +7 +7+ 7

(А) 7 x 4)

Б) 7 x 7

В) 4 x 7

3. В одном аквариуме 10 рыбок. Сколько рыбок в 3 аквариумах?

А) 13

Б) 7

(В) 30)

Рефлексия

Сегодня на уроке :

- я научился…

-мне понравилось…

-было трудно..

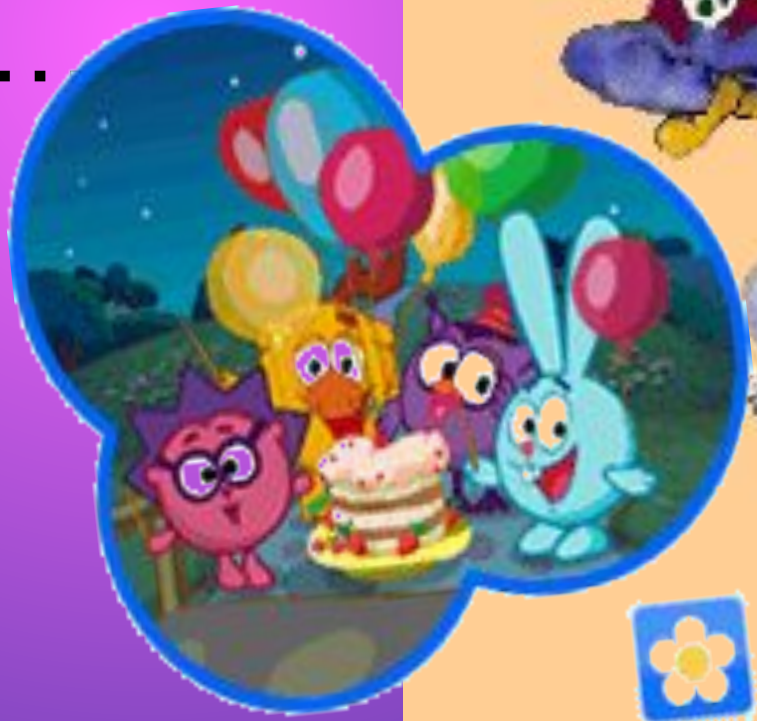

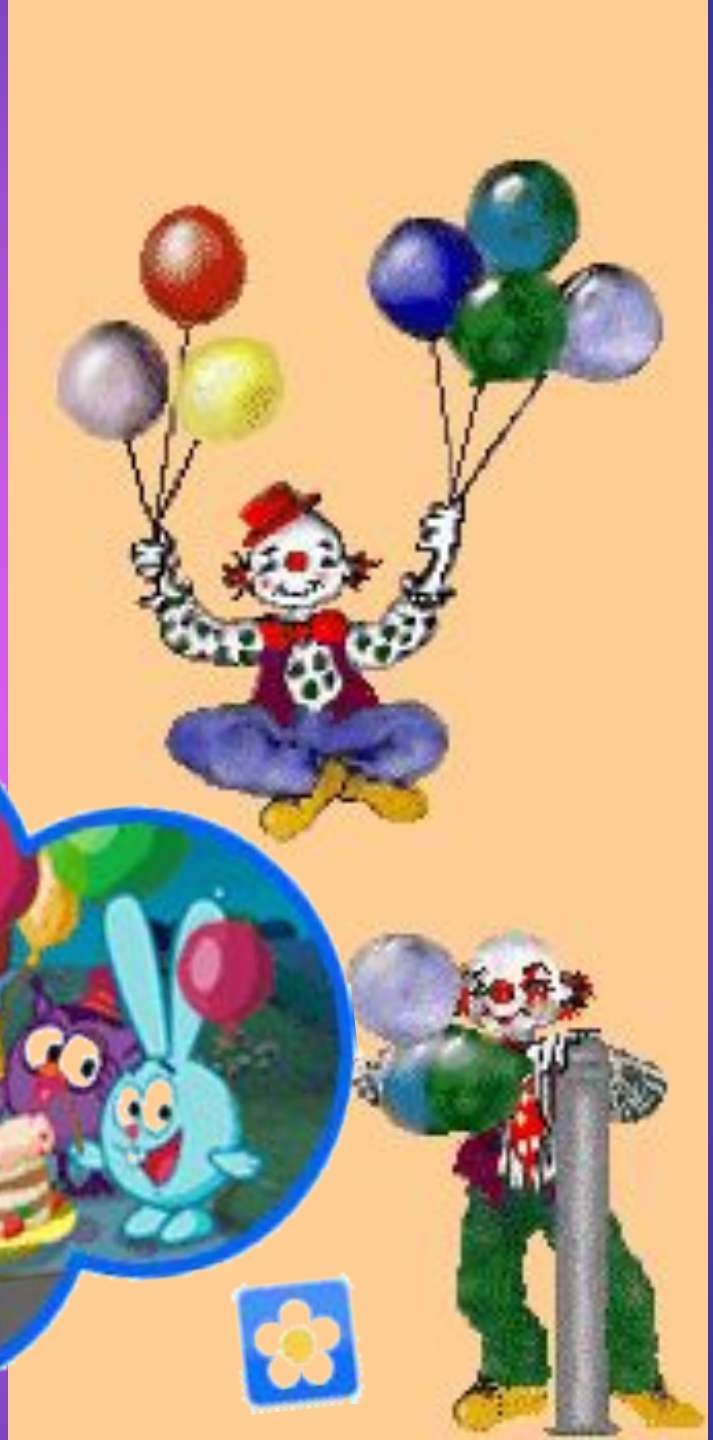

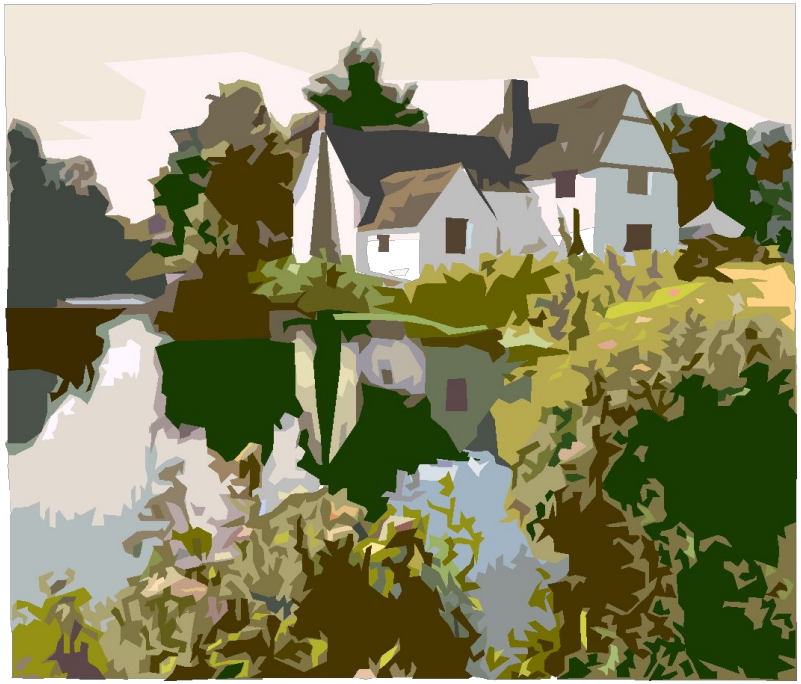

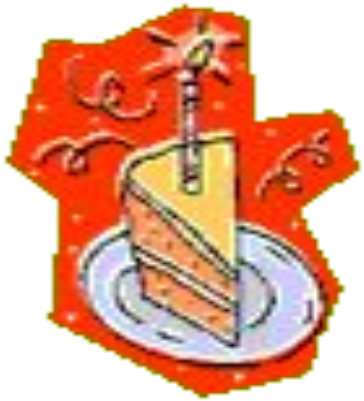

Домашнее задание

С. 47 № 6 – с проверкой, № 7 – удобным спос.

15 + 18 + 2 = 60 – 32 =

Подумаем

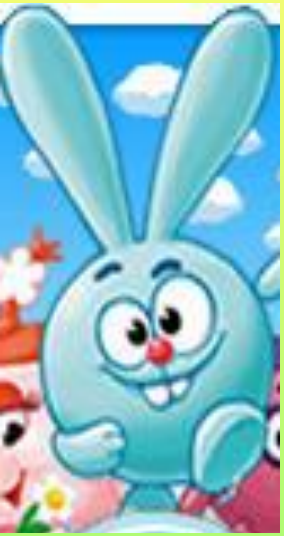
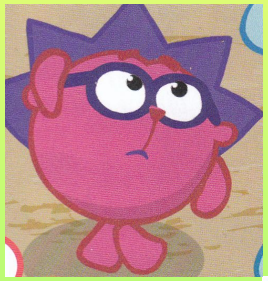
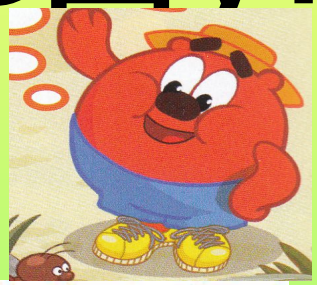
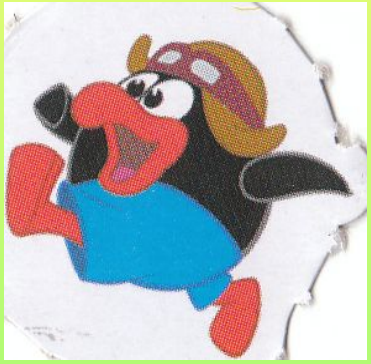
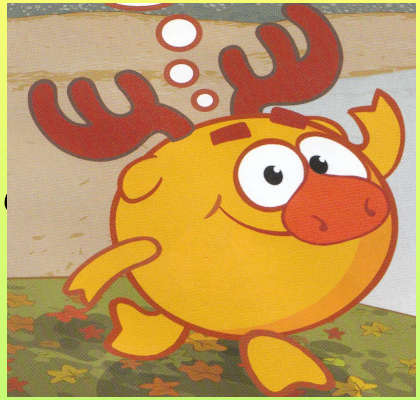
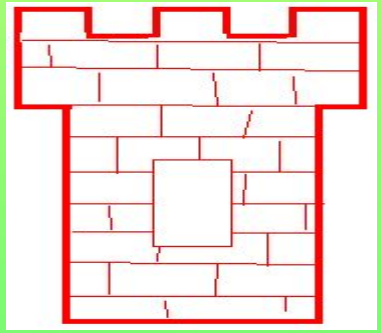
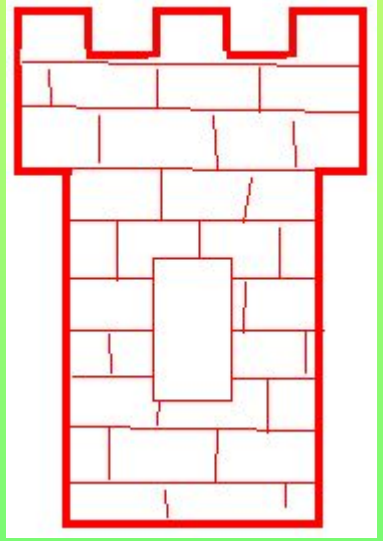
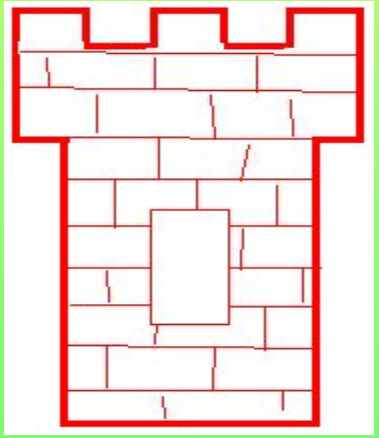
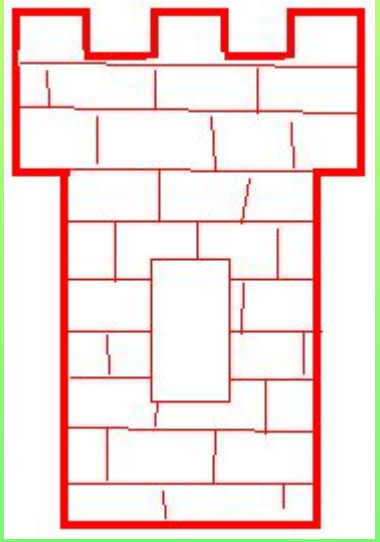
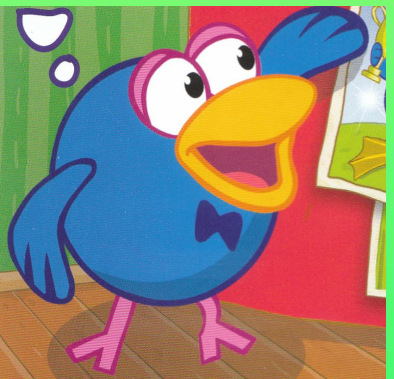
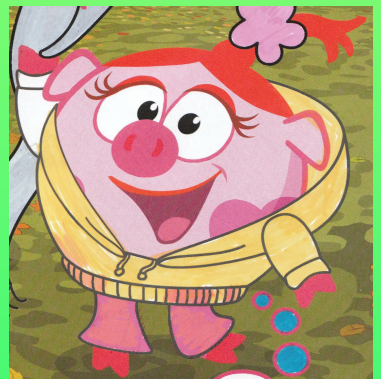
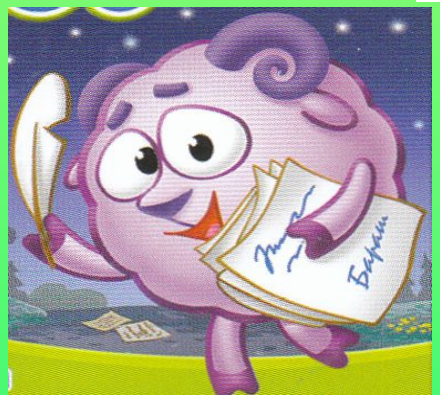
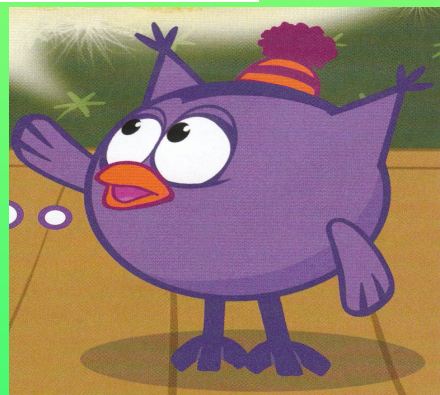

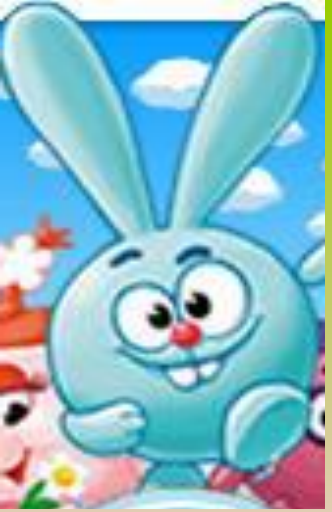
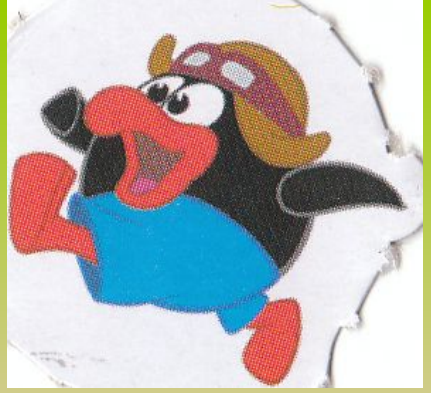
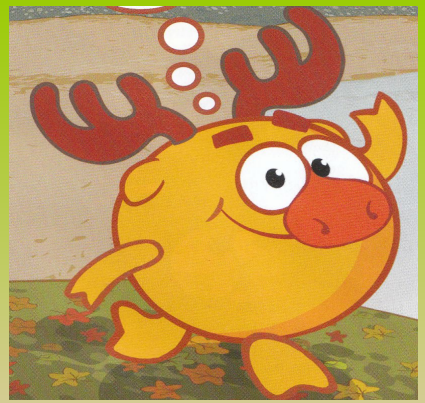

Спасибо за ОК!

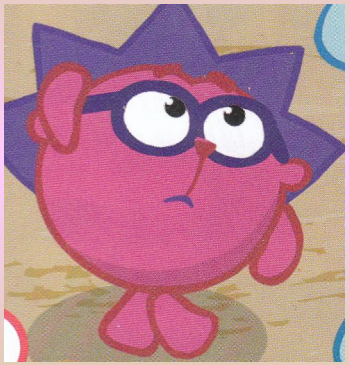
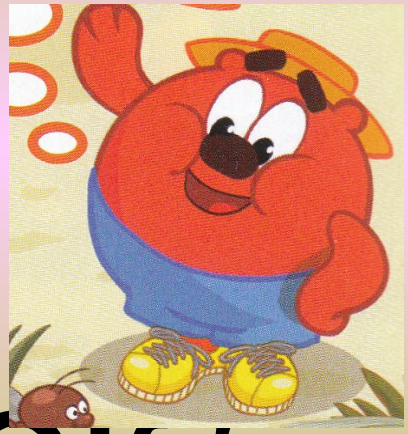
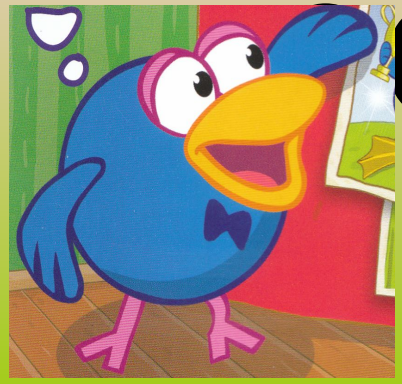
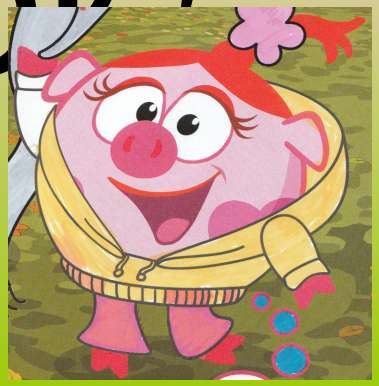
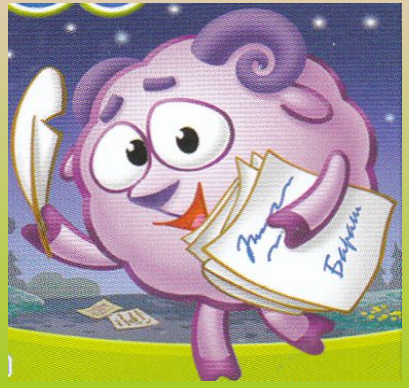
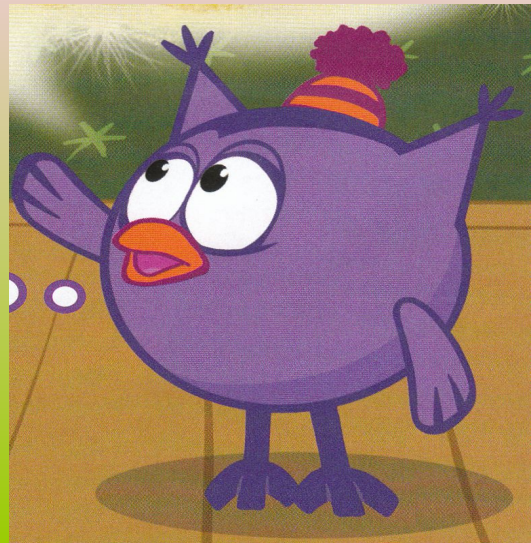