Площадь трапеции

Геометрия 8 класс,

Л.С. Атанасян,

Выполнила Сахарова М.А.

Игра «Угадай формулу»

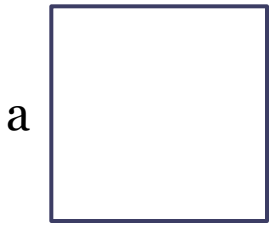

$$S = a \cdot h$$

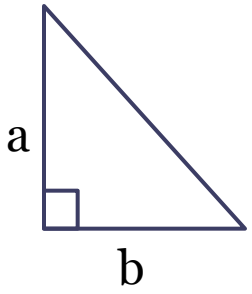

$$S = a \cdot b$$

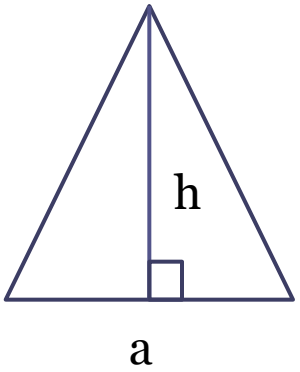

$$S = \frac{1}{2} a \cdot b$$

$$S = a^2$$

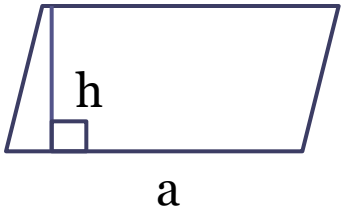

$$S = \frac{1}{2} a \cdot h$$

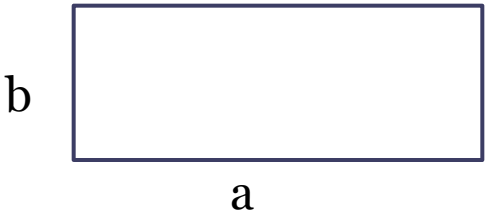

Площадь трапеции

Площадь трапеции равна произведению полусуммы её оснований на высоту

$$S = \frac{1}{2}(a + b) \cdot h$$

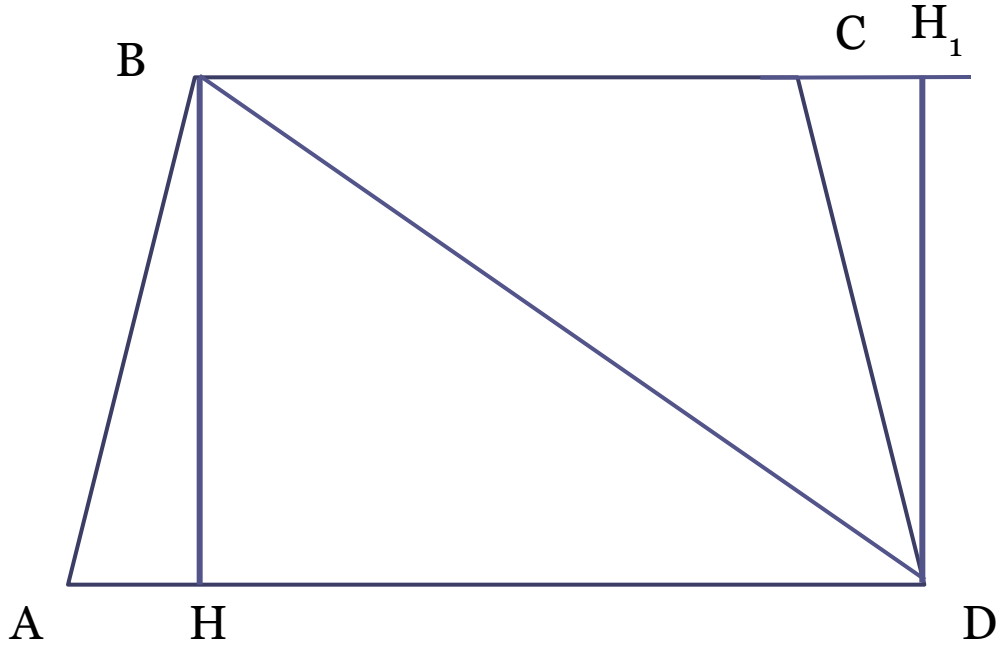

Дано: ABCD – трапеция AD и BC основания, BH – высота

Доказать: $S = \frac{1}{2}(AD + BC) \cdot BH$

Доказательство:

1. Диагональ BD делит трапецию на ΔABD и ΔBCD; $S = S_{\Delta ABD} + S_{\Delta BCD}$
2. $S_{\Delta ABD} = \frac{1}{2} AD * BH$
3. Проведем высоту BH_1 к стороне BC в ΔBCD,
   Тогда $S_{\Delta BCD} = \frac{1}{2} BC * DH_1$
4. Так как $BH = DH_1$, то $S_{\Delta BCD} = \frac{1}{2} BC * BH$
5. $S = \frac{1}{2} AD * BH + \frac{1}{2} BC * BH = \frac{1}{2}(AD + BC) * BH$

ч.т.д.

Задание в учебнике

- **№ 480 (а)**

Домашнее задание

- п. 53, стр. 126 - 127, выучить определение высоты, формулу площади трапеции ,
- решить задачу **№ 480(в)** стр. 129.