# Геометрия 11 класс

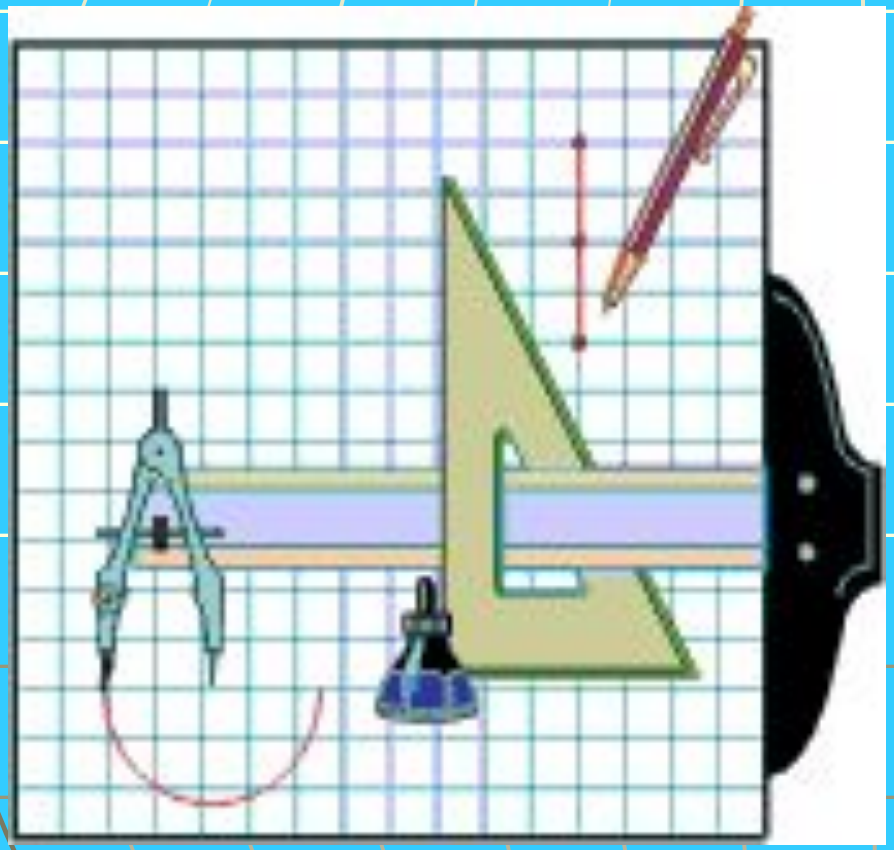

1.Разработка урока

2.Материалы к уроку

# *Геометрия 11 класс*

Тема: *Цилиндр*

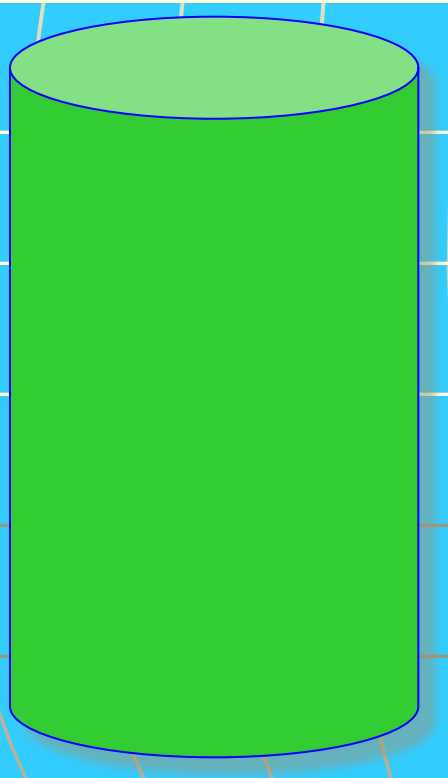

- Теоретический материал
- Задачи

# Тема: *Цилиндр*

1.

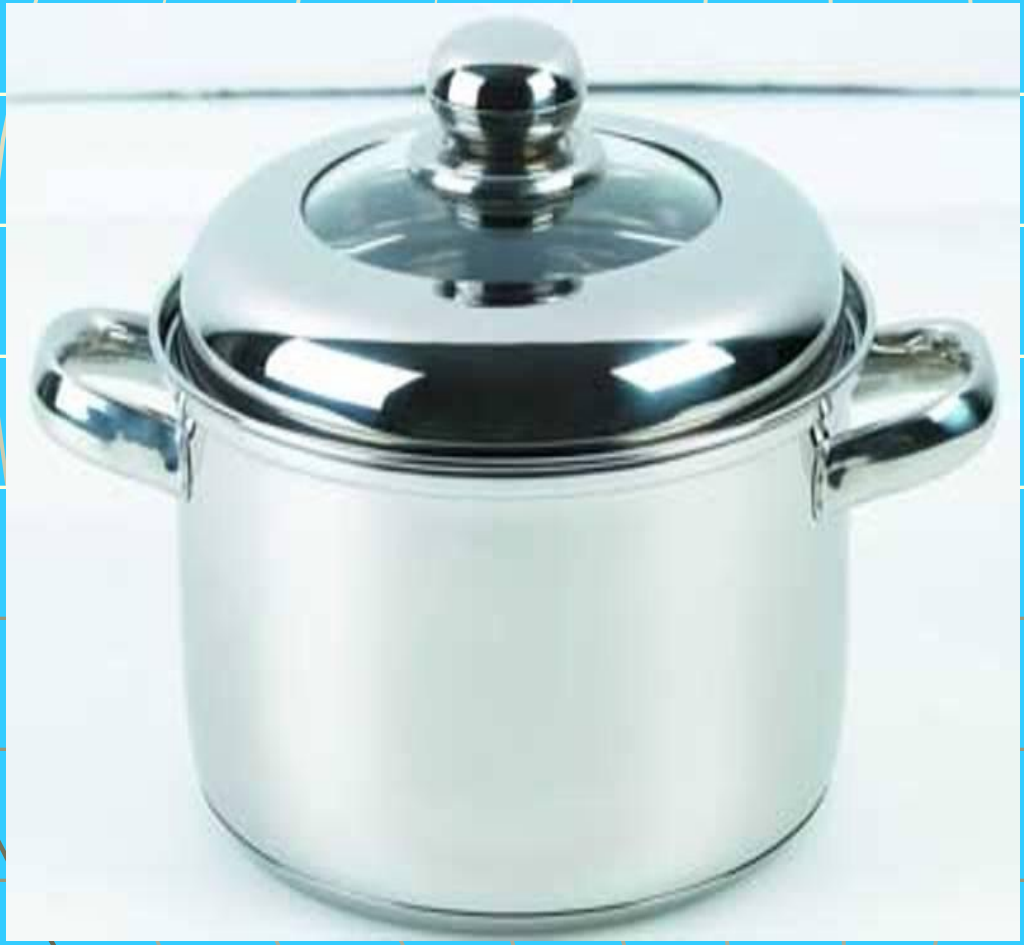

Примеры цилиндров

# Тема: *Цилиндр*

## 2.

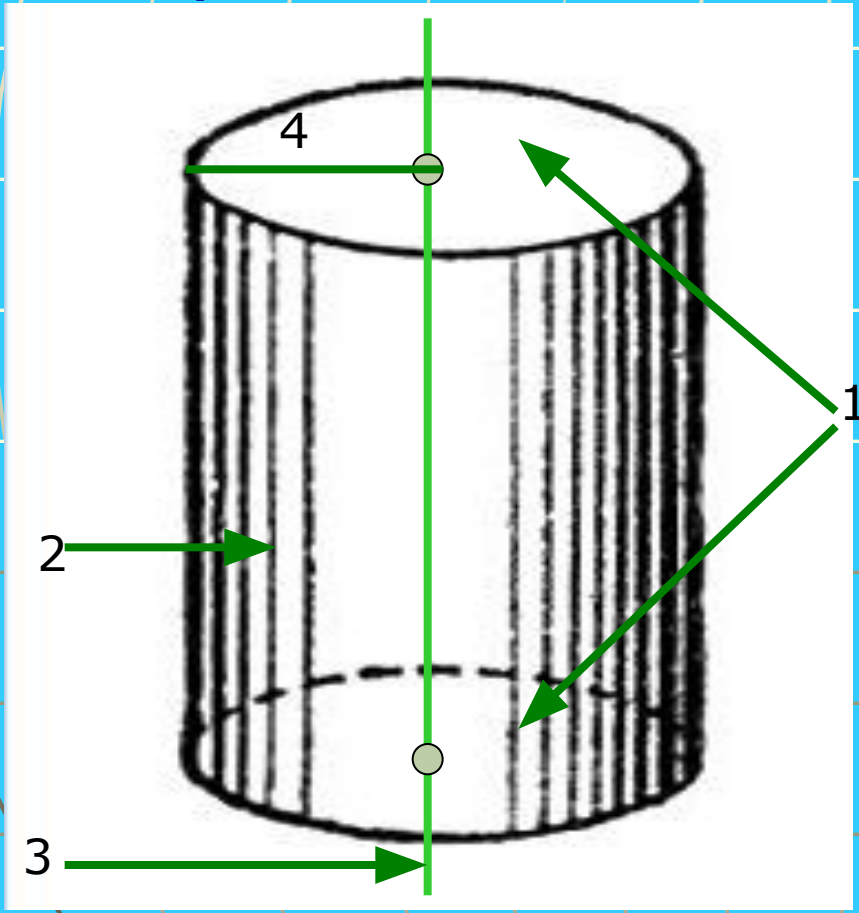

Понятие цилиндрической поверхности

1. Основание цилиндр

2. Образующие

3.Ось цилиндра

4. Радиус основания

# Тема: *Цилиндр*

## 3.Получение цилиндра

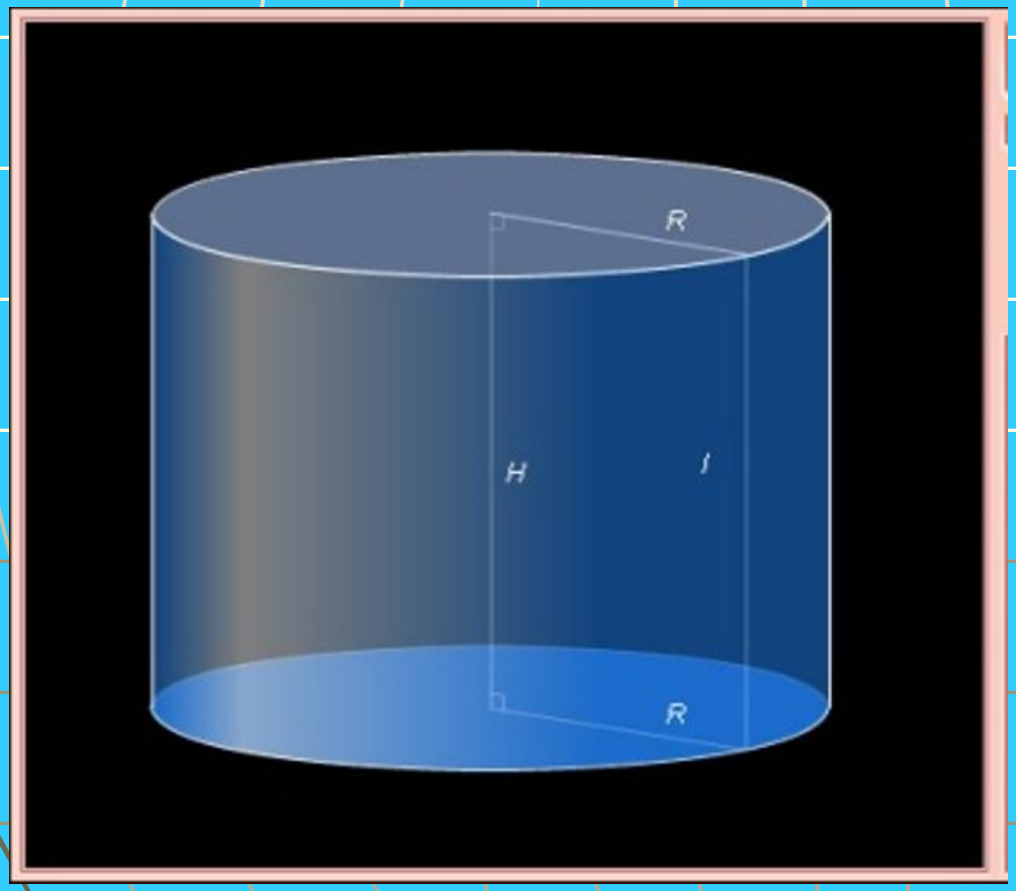


Вращением прямоугольника вокруг одной из его сторон, где

H-высота цилиндра

R-радиус цилиндра

# Тема: *Цилиндр*

## 4.Сечения цилиндра

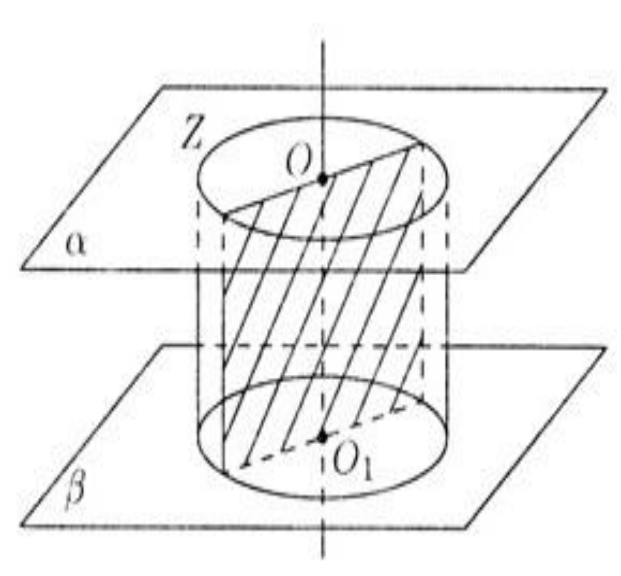


Осевое сечение

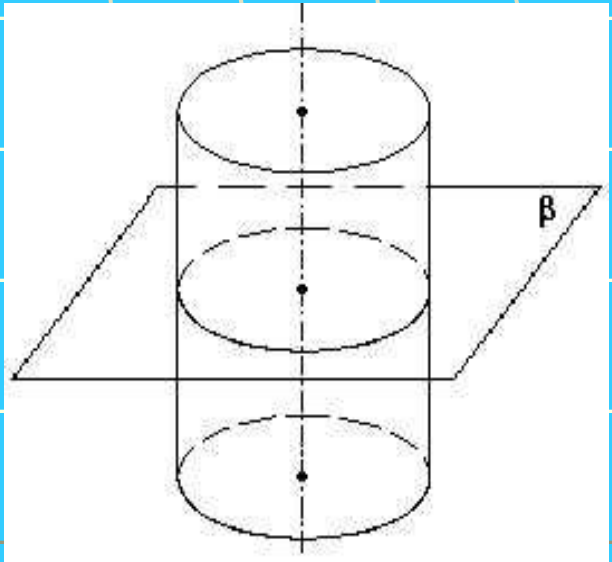


Сечение плоскостью, перпендикулярной к оси

# Тема: *Цилиндр*

## 5.Касательная плоскость цилиндра

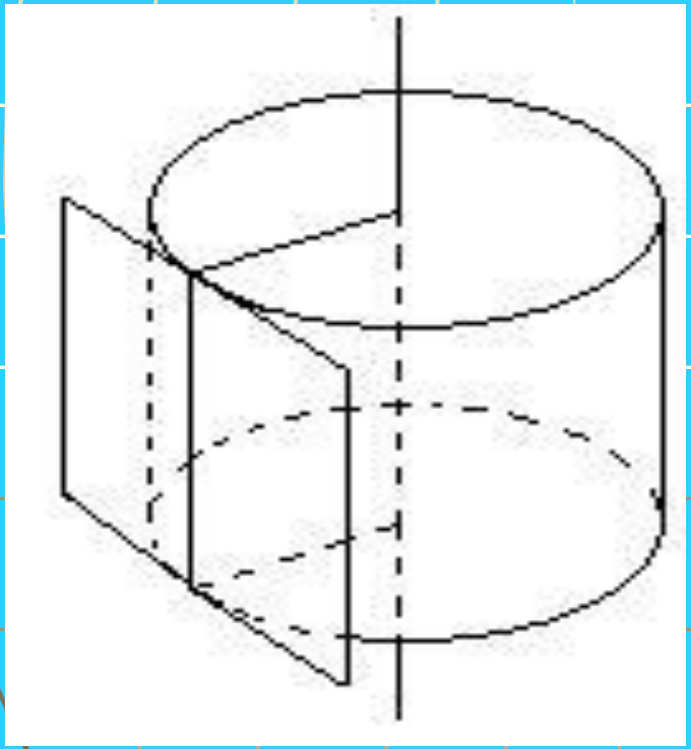

Касательной плоскостью к цилиндру называется плоскость проходящая через образующую цилиндра и перпендикулярная плоскости осевого сечения, содержащей эту образующую

# Тема: *Цилиндр*

## 6.Площадь поверхности цилиндра

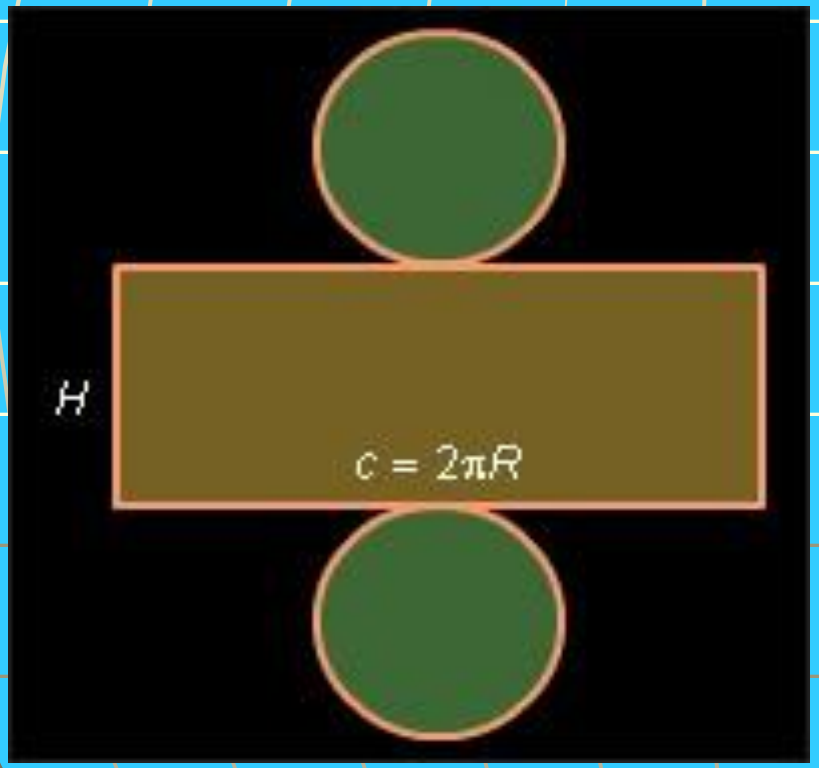


Полная поверхность $S_{Полн} = 2\pi R(R+h)$

Боковая поверхность $S_{Бок} = 2\pi Rh$

Площадь основания $S_{Осн} = \pi R^2$

# Тема: *Цилиндр*

## Задачи

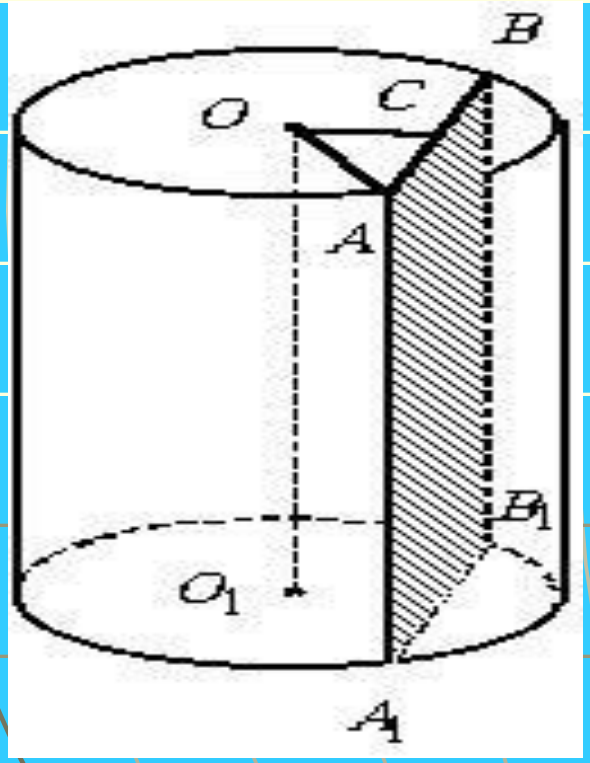


1.Высота цилиндра *H*, радиус основания *R*. Сечение плоскостью, параллельной оси цилиндра, – квадрат. Найти расстояние этого сечения от оси.

2. Высота цилиндра равна 8 см, радиус равен 5 см. Найдите площадь сечения цилиндра плоскостью параллельной его оси, если расстояние между этой плоскостью и осью цилиндра равно 3 см.

# Тема: *Цилиндр*

## Задачи

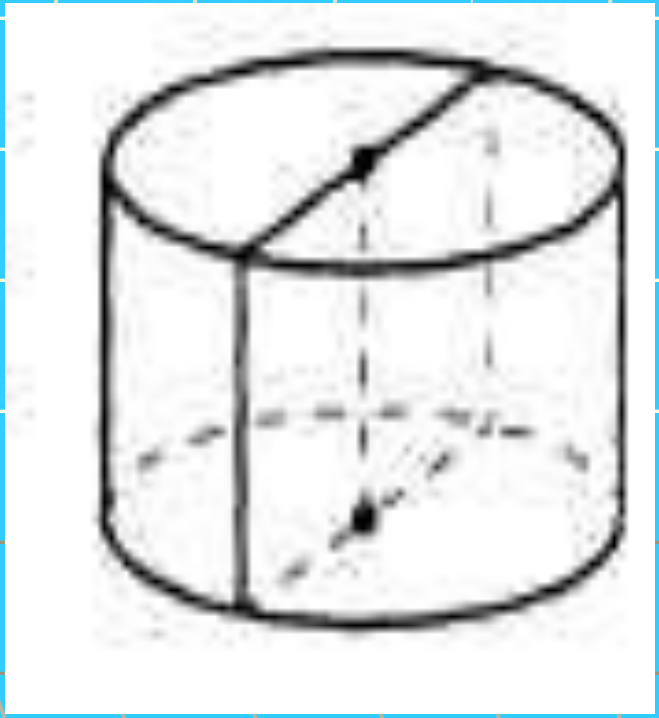

**Площадь боковой поверхности цилиндра равна Q. Найдите площадь осевого сечения.**