Prezentacii.com

7 класс

# Решение задач.

II часть.

# "Треугольники"

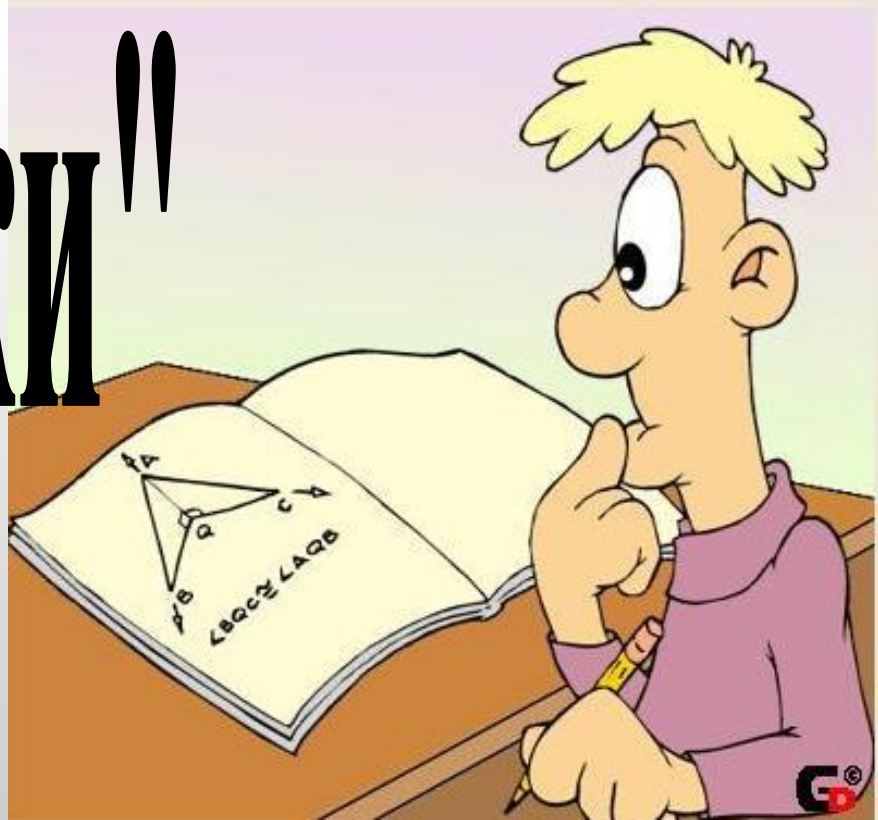


Каратанова Марина Николаевна
МКОУ СОШ №256 г.Фокино

## Второй признак равенства треугольников.

| | | | | | |
|---|---|---|---|---|---|
| 1 | 2 | 3 | 4 | 5 | 6 |
| 7 | 8 | 9 | 10 | 11 | 12 |

## Третий признак равенства треугольников.

| | | | |
|---|---|---|---|
| 13 | 14 | 15 | 16 |

## Решение задач на применение признаков равенства треугольников.

| | | | | | |
|---|---|---|---|---|---|
| 17 | 18 | … по готовым чертежам | | | |
| | | 19 | 20 | 21 | 22 |
| | 23 | 24 | 25 | 26 | |

# Первый признак равенства треугольников.

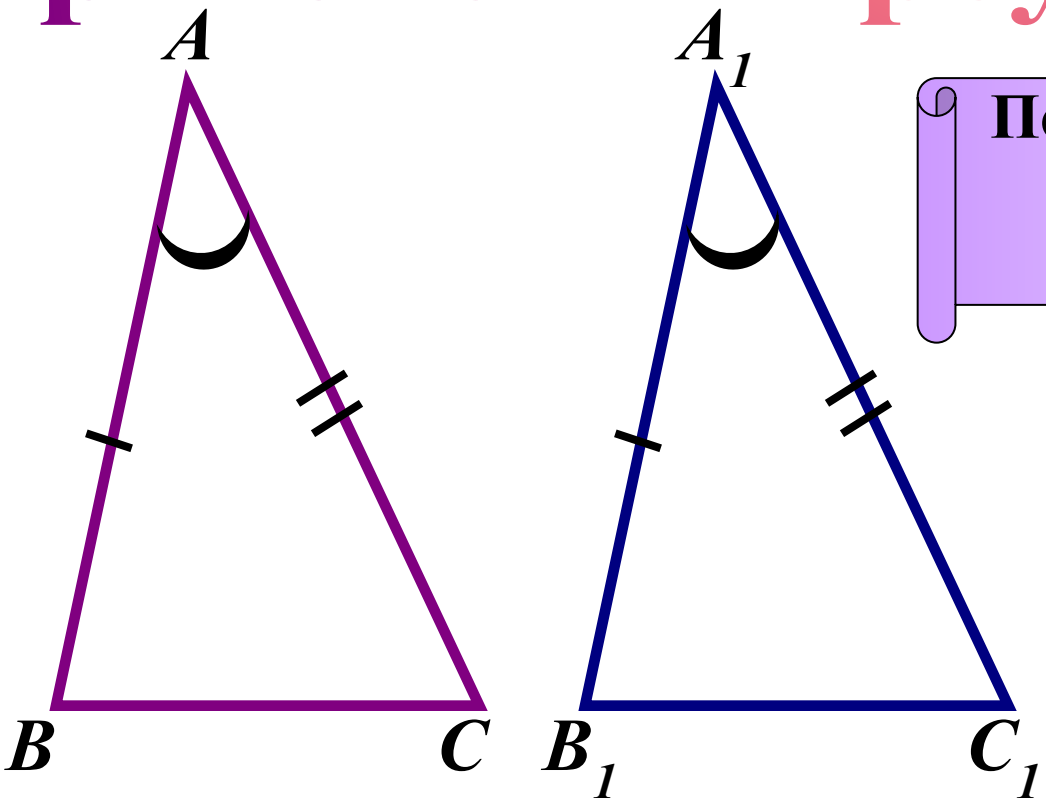


**По двум сторонам и углу между ними.**

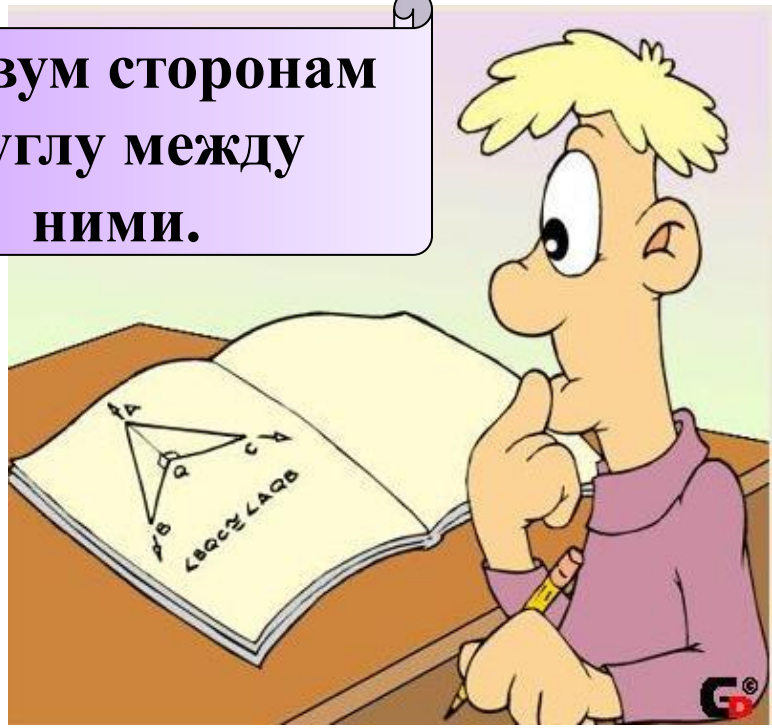

Если $AB = A_1B_1$, $AC = A_1C_1$, $\angle BAC = \angle B_1A_1C_1$,

то $\Delta ABC = \Delta A_1B_1C_1$

# Второй признак равенства треугольников.

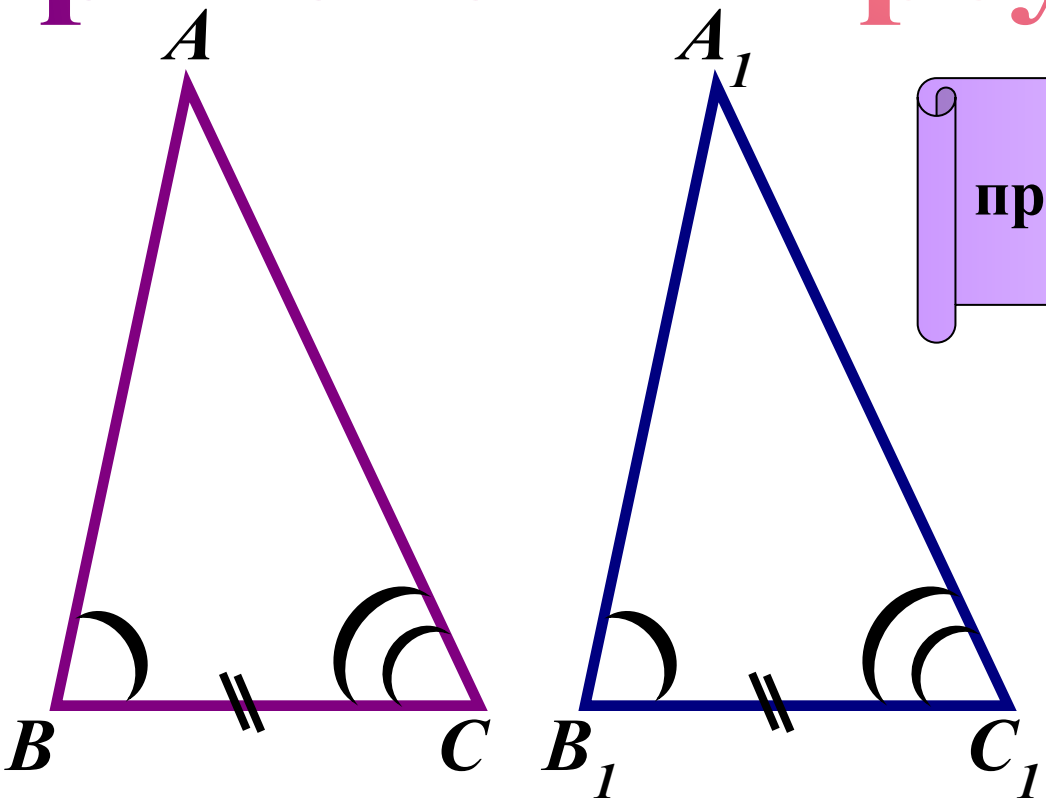


**По стороне и прилежащим к ней углам.**

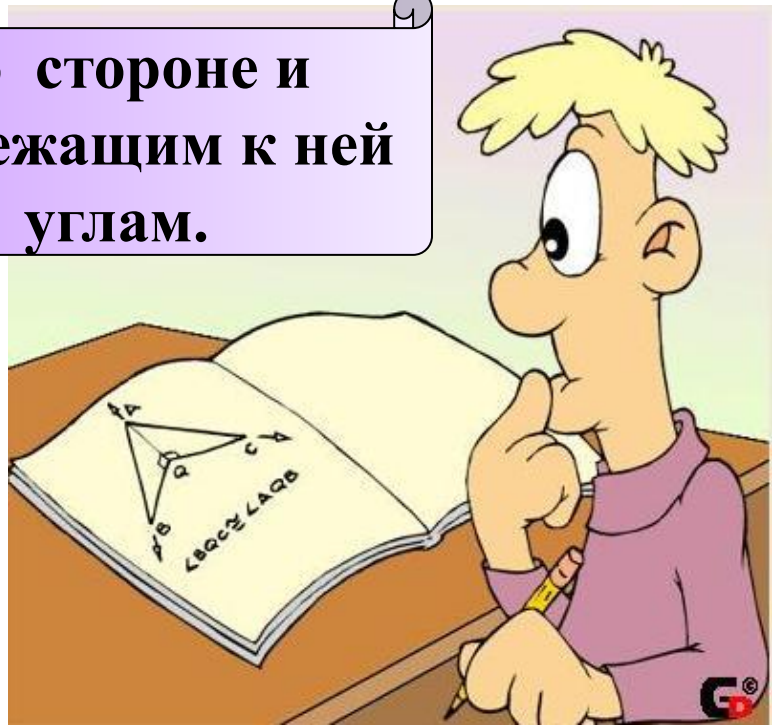

Если $BC = B_1C_1, \angle ABC = \angle A_1B_1C_1, \angle ACB = \angle A_1B_1C_1$

то $\Delta ABC = \Delta A_1B_1C_1$

# Третий признак равенства треугольников.

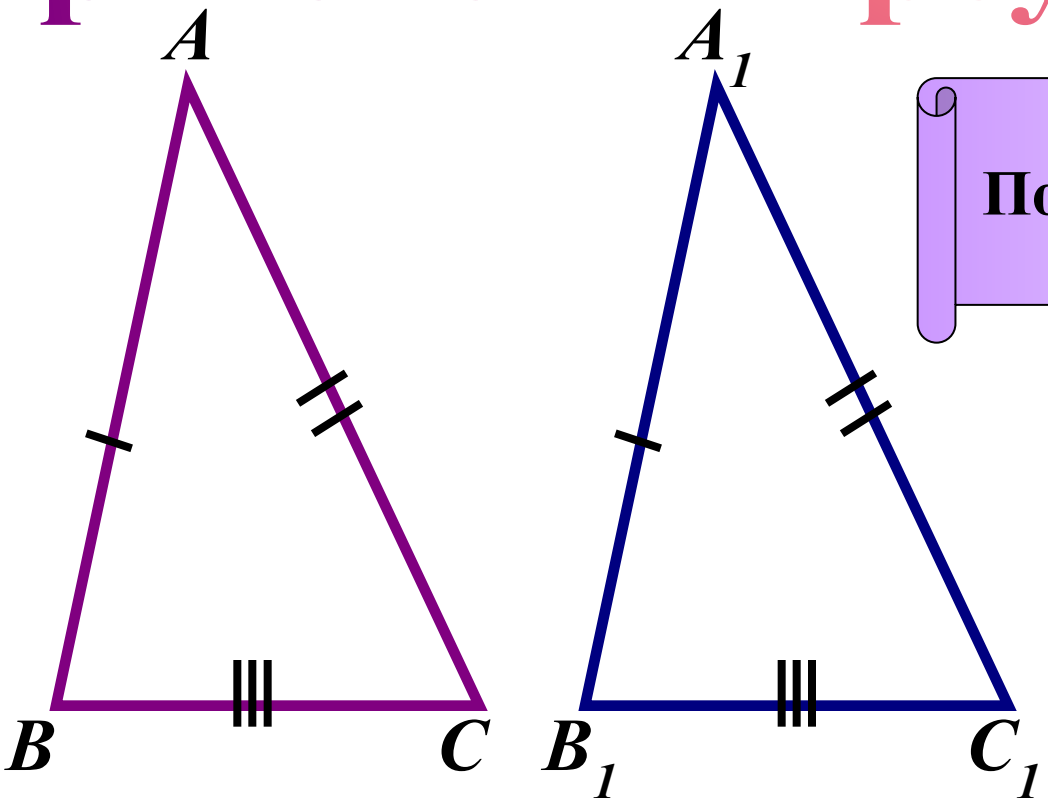


По трём сторонам.

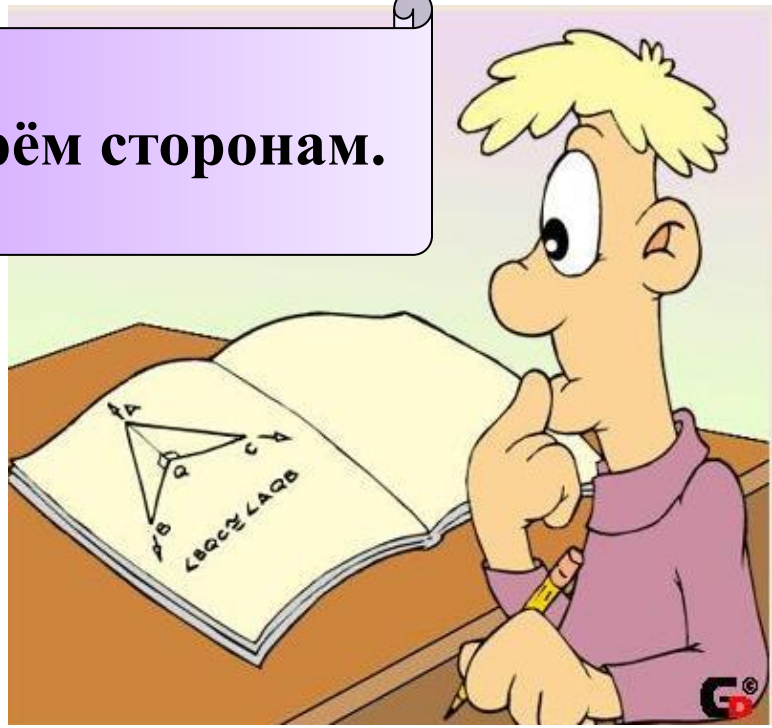

Если $AB = A_1B_1, BC = B_1C_1, AC = A_1C_1,$

то $\Delta ABC = \Delta A_1B_1C_1$

# Медианы, биссектрисы и высоты треугольников.

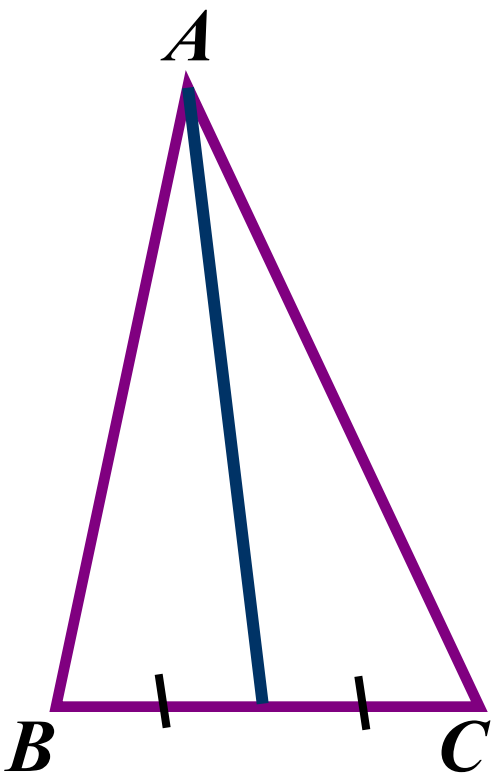


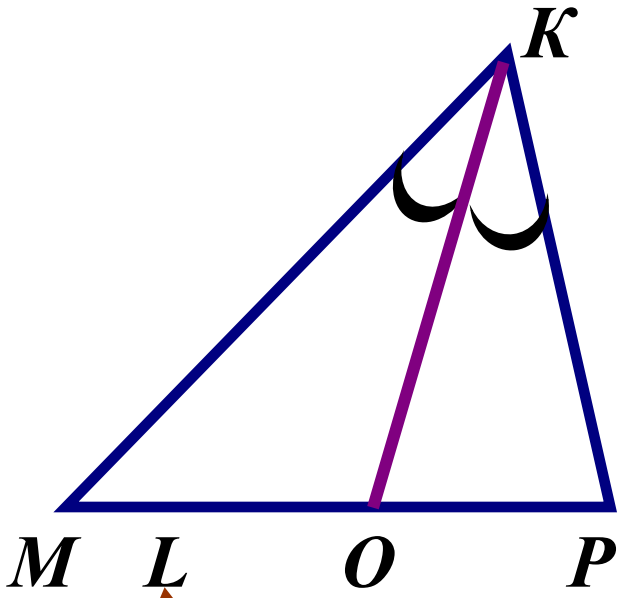


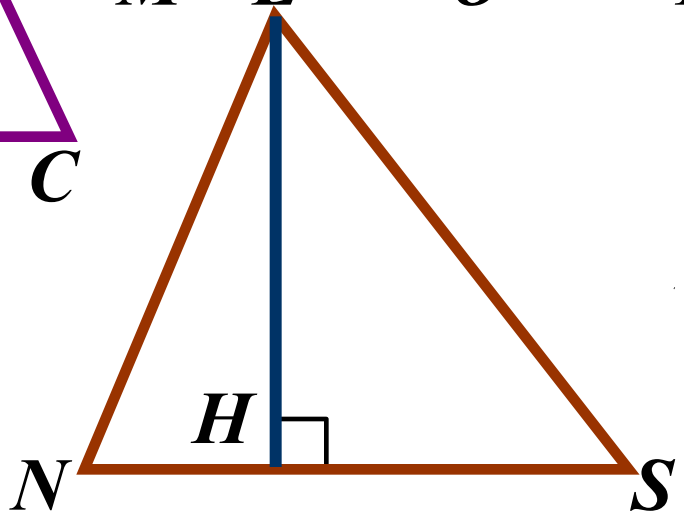


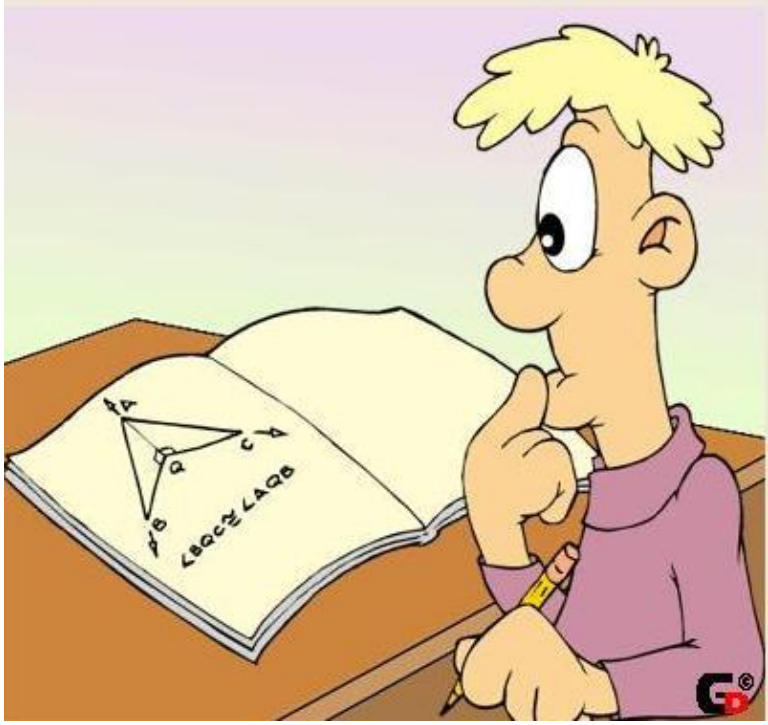

Медиана

Биссектриса

Высота

# Вертикальные углы.

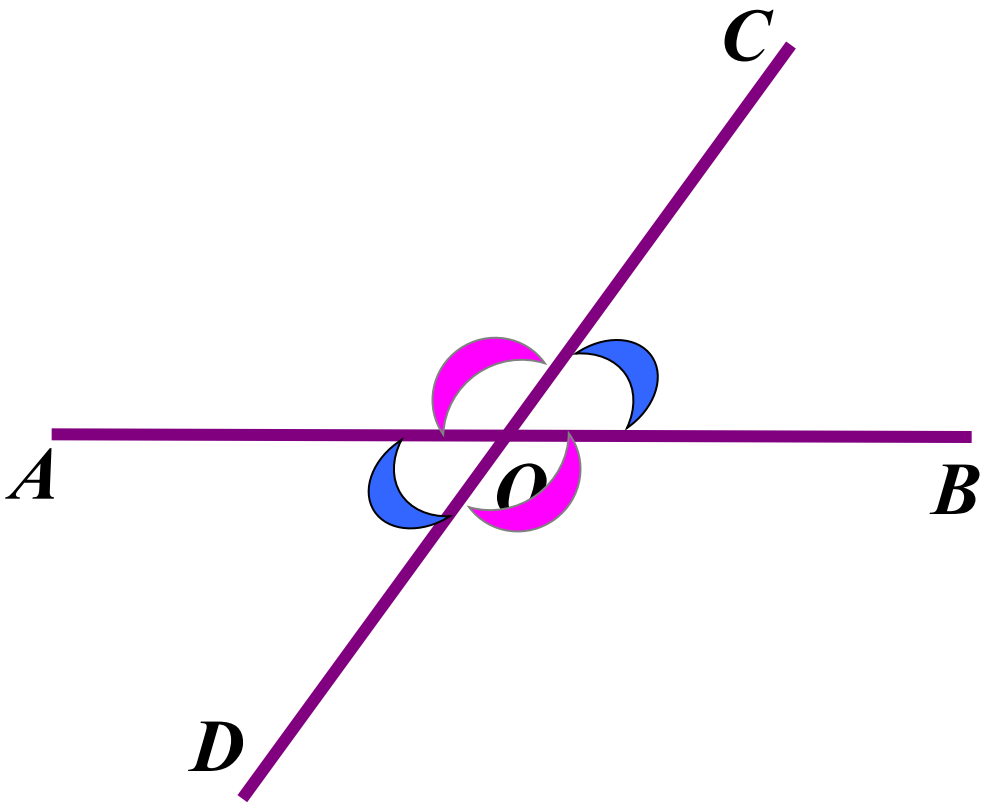


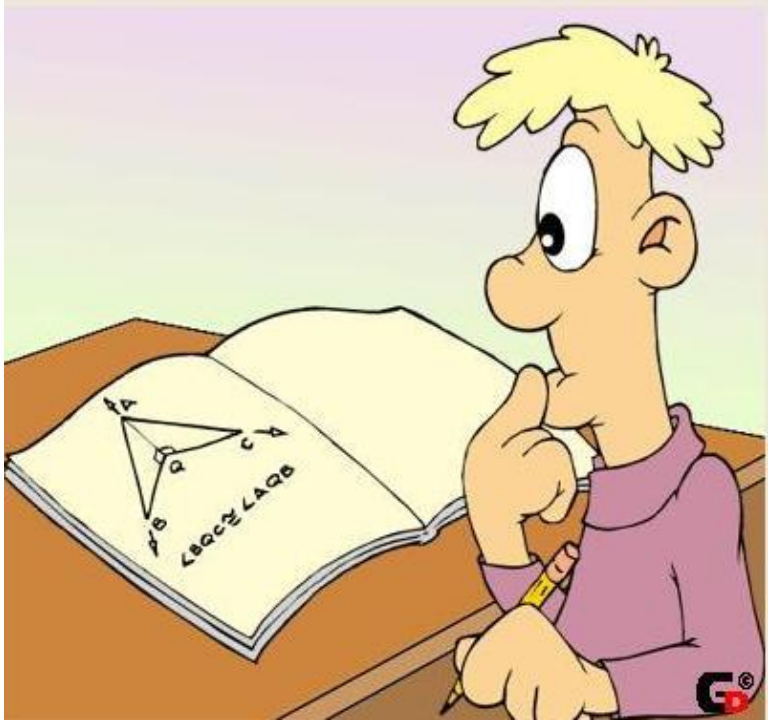

$$\angle AOD = \angle BOC; \angle AOC = \angle BOD$$

Вертикальные углы равны.

# Смежные углы.

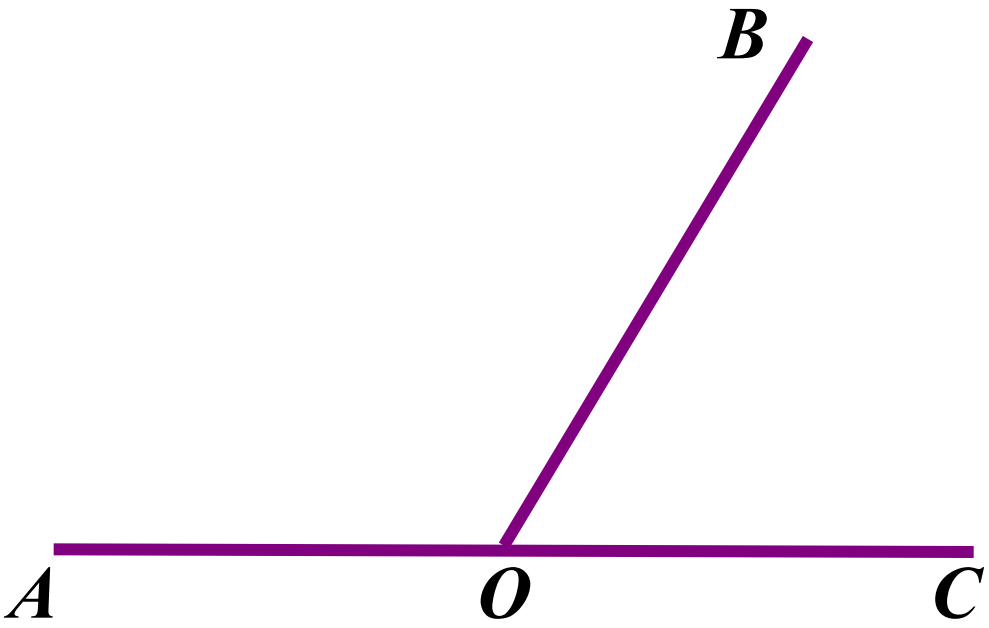


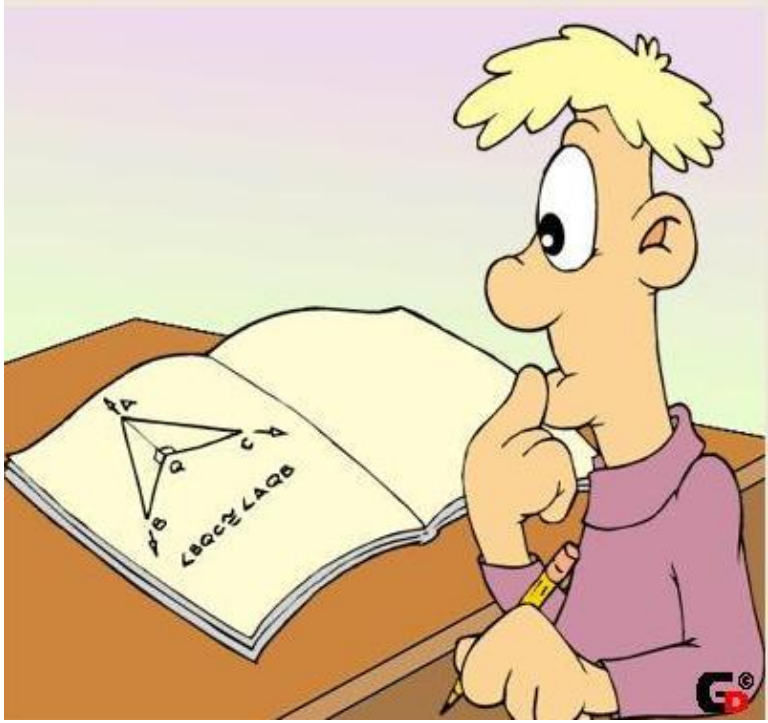

$$\angle AOB + \angle BOC = \angle AOC = 180^0$$

Сумма смежных углов равна $180^0$.

# Равнобедренный треугольник.

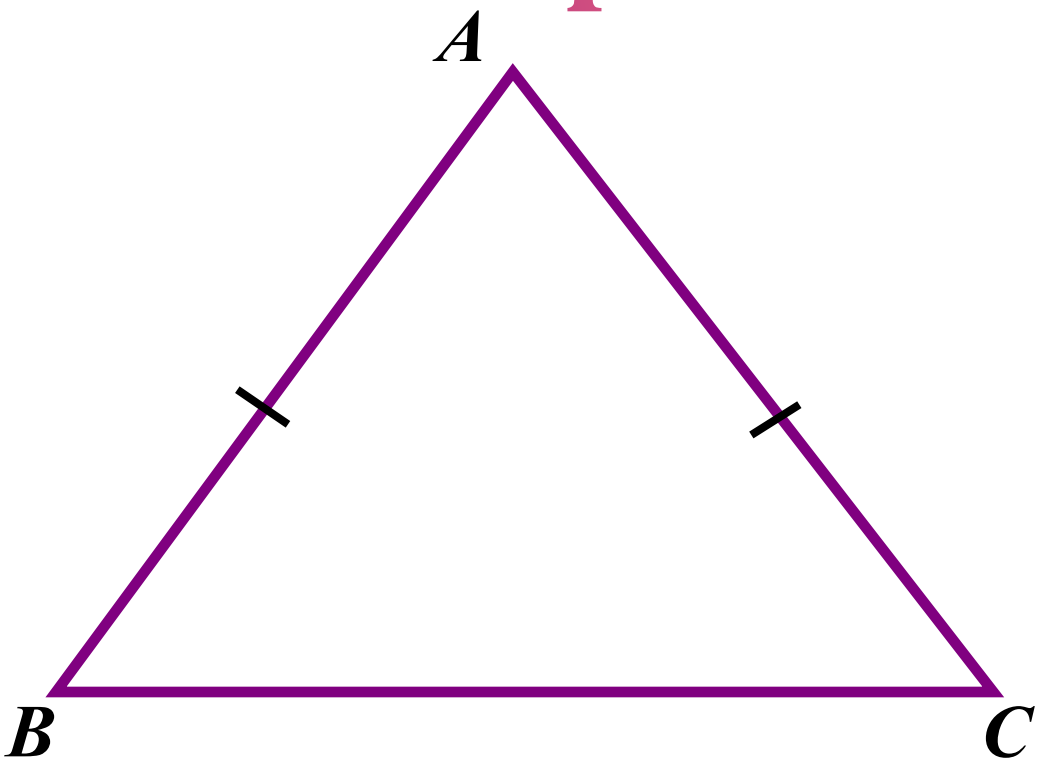


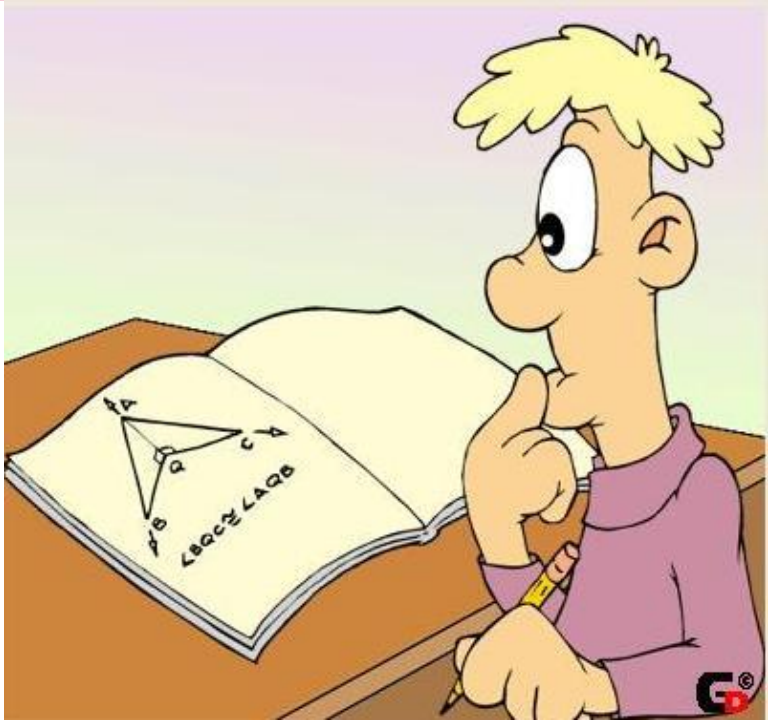

**Треугольник называется равнобедренном если две его стороны равны.** $AB = AC$

# Свойства равнобедренного треугольника.

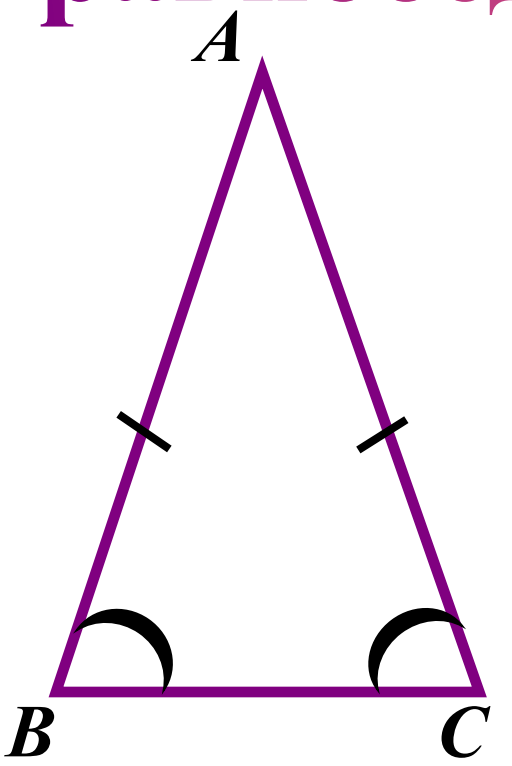


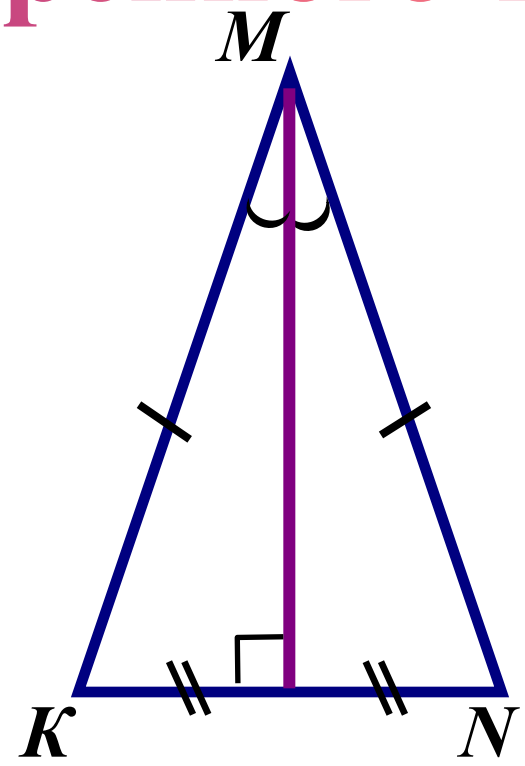


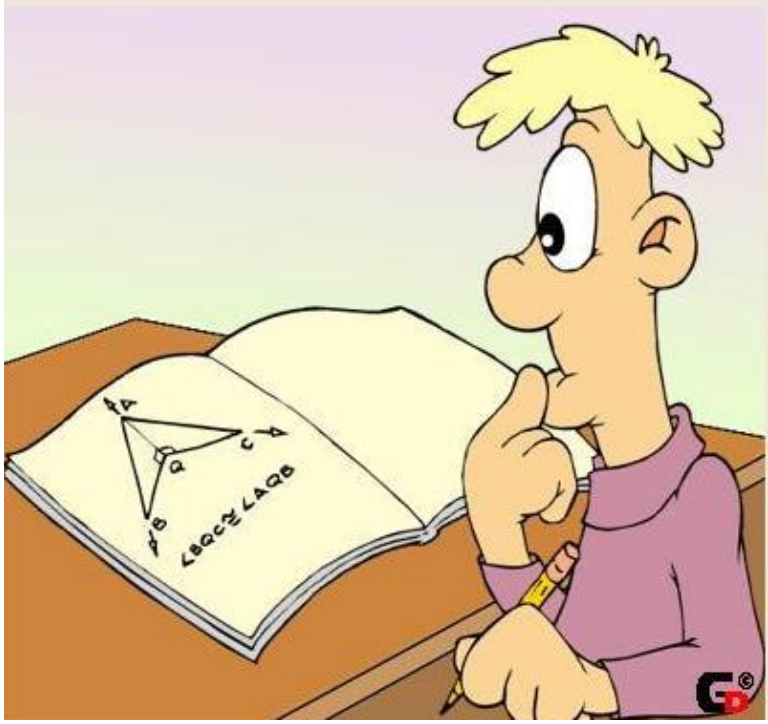

Углы при основании.

Медиана, высота, биссектриса.

В равнобедренном тр-ке биссектриса, проведённая к основанию, является медианой и высотой

1.

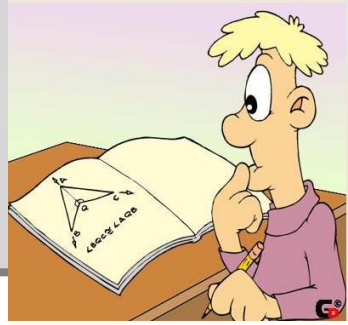

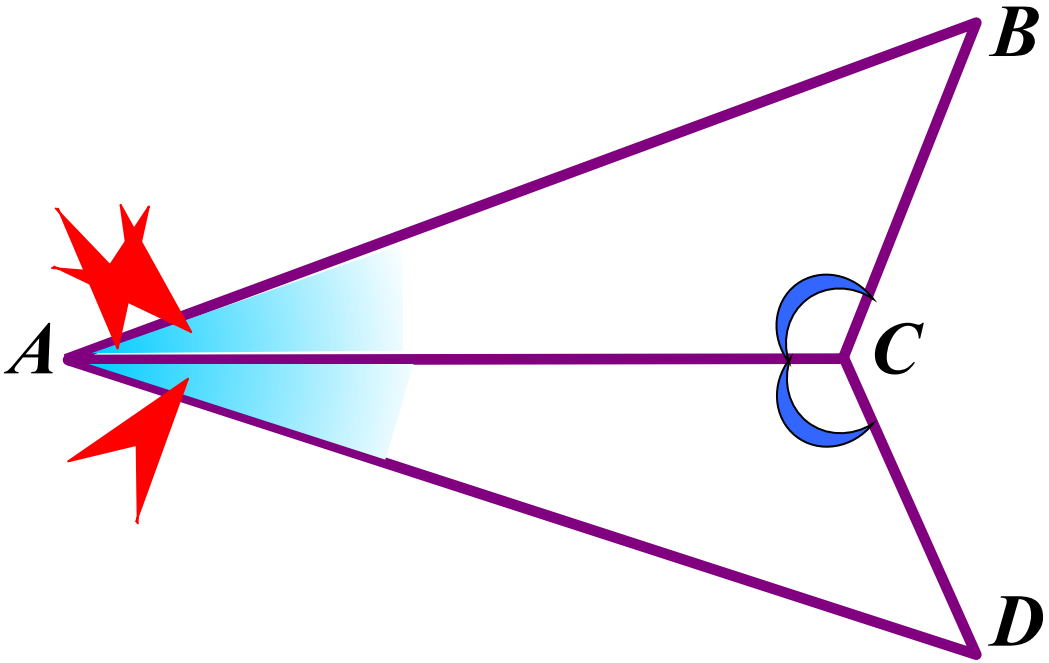

**Дано:** $\angle ACB = \angle ACD$

$AC$ – биссектриса $\angle BAD$

**Доказать:** $\Delta ABC = \Delta ADC$

**Подсказка (3)**

**Биссектриса угла?**

**Признак равенства треугольников**

$$\Delta ABC = \Delta ADC$$

**Вывод**

**По стороне и прилежащим к ней углам.**

**2.**

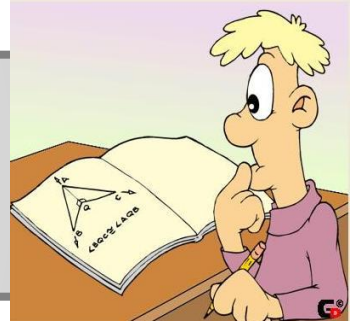

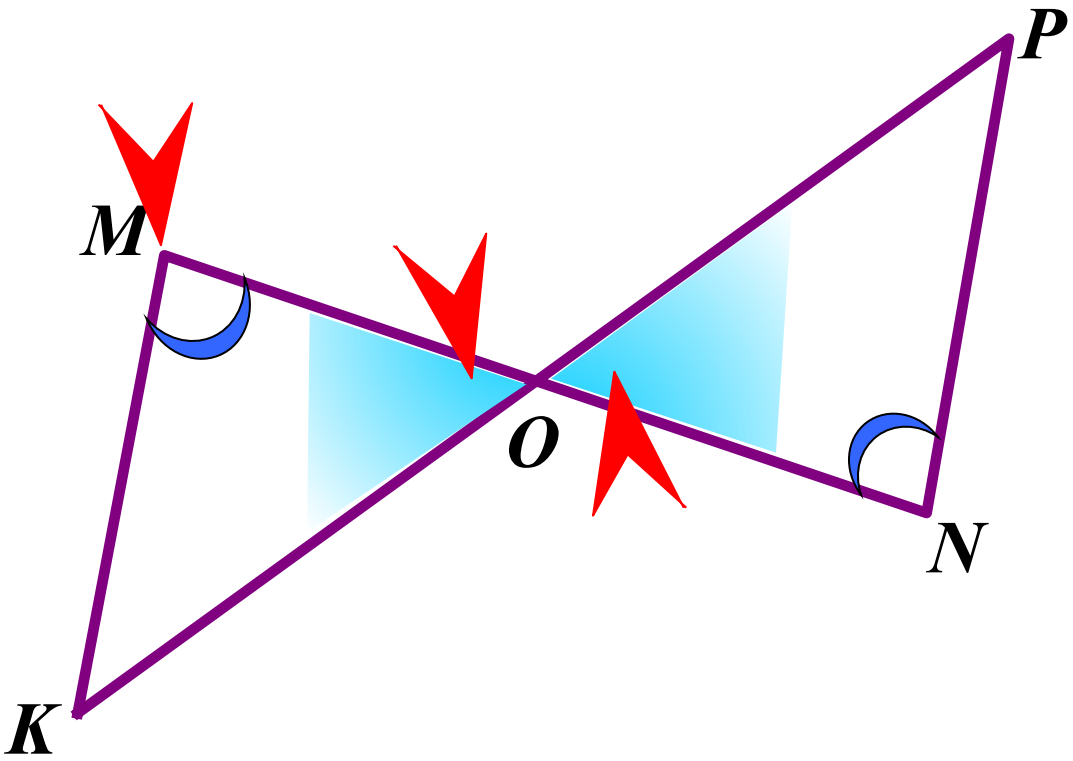

**Дано:** $MO = ON, \angle M = \angle N$

**Доказать:** $\Delta MOK = \Delta NOP$

**Подсказка (3)**

**Вертикальные углы?**

**Признак равенства треугольников**

$$\Delta MOK = \Delta NOP$$

**Вывод**

**По стороне и прилежащим к ней углам.**

3.

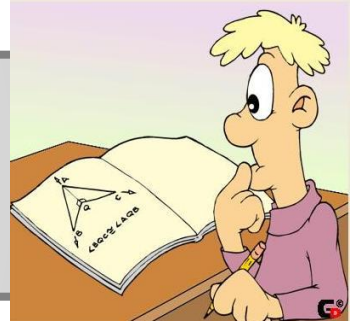

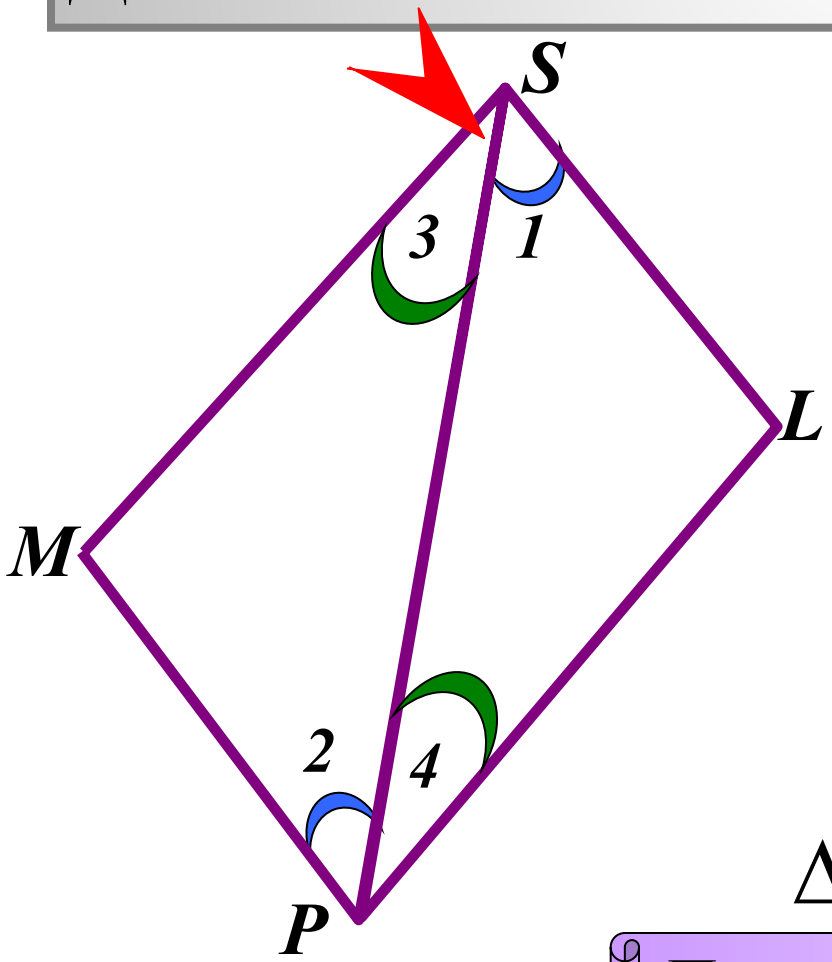

**Дано:** $\angle 1 = \angle 2, \angle 3 = \angle 4$

**Доказать:** $\Delta MPS = \Delta LSP$

**Подсказка (2)**

**Признак равенства треугольников**

$$\Delta MPS = \Delta LSP$$

**Вывод**

**По стороне и прилежащим к ней углам.**

**4.**

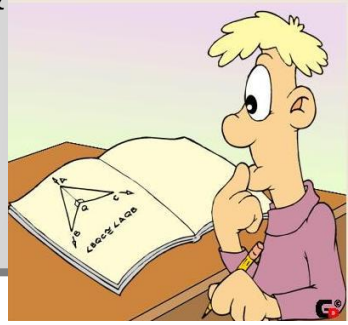

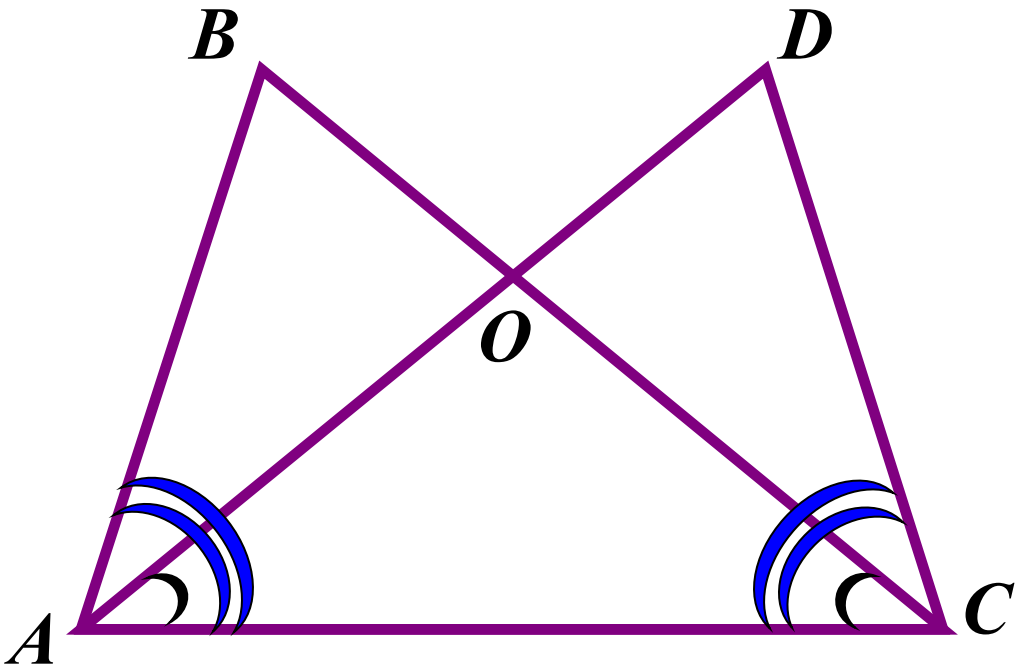

**Дано:** $\angle DAC = \angle BCA, \angle BAC = \angle DCA$

$AB = 13$см

**Найти:** $CD$

**Подсказка (2)**

**Признак равенства треугольников**

**Какой вывод можно сделать из равенства треугольников?**

**Ответ**

$CD = 13$ см

**5.**

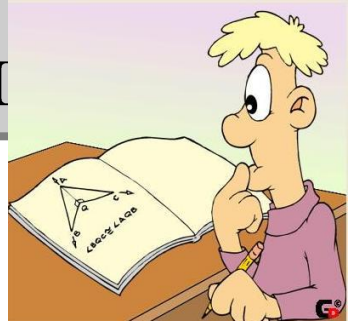

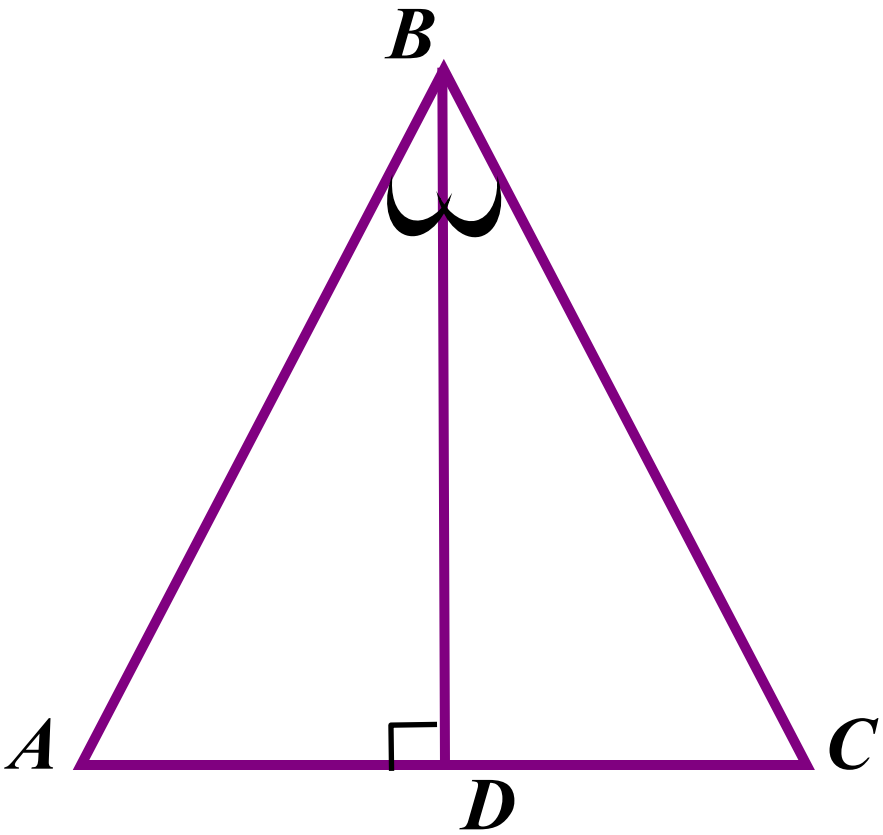

**Дано:** $BD$ – высота и биссектриса $\Delta ABC$

**Доказать:** $\Delta ABC$ – равнобедренн

**Подсказка (2)**

**Доказать равенство треугольников *ABD* и *CBD*.**

**Определение равнобедренного треугольника?**

$$\Delta ABD = \Delta CBD \Rightarrow AB = CB$$

$\Delta ABC$ – равнобедренный

**Вывод (2)**

**6.**

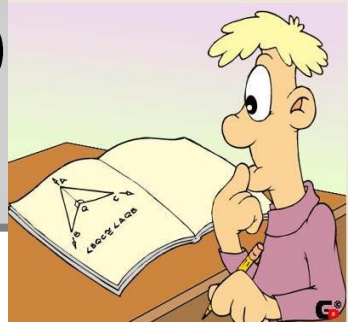

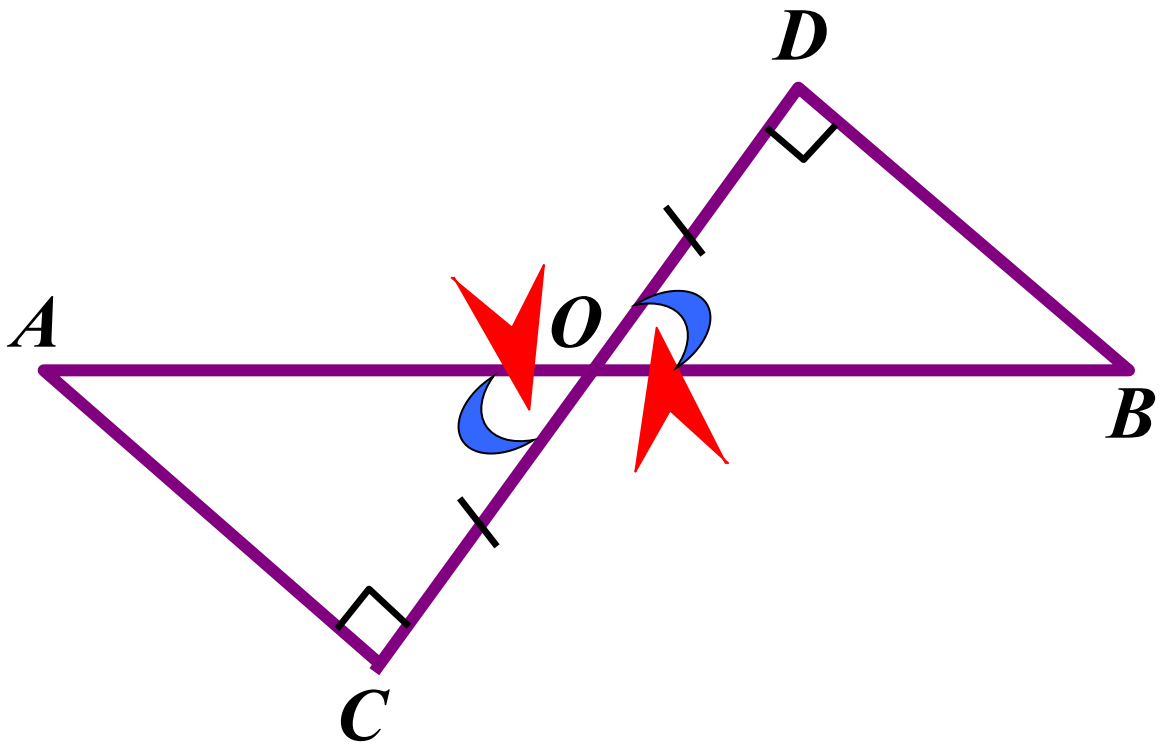

**Дано:** $CO = OD, \angle C = 90^0, \angle D = 90$

**Доказать:** $AO = OB$

**Подсказка (3)**

**Необходимо доказать равенство треугольников *AOC* и *BOD*.**

**Вертикальные углы?**

$$\Delta AOC = \Delta BOD \Rightarrow AO = OB$$

**Вывод**

**7.**

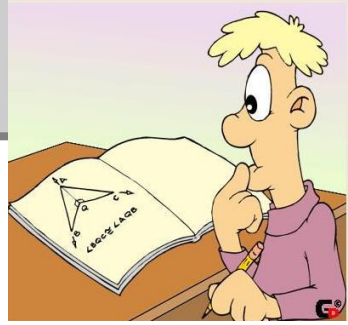

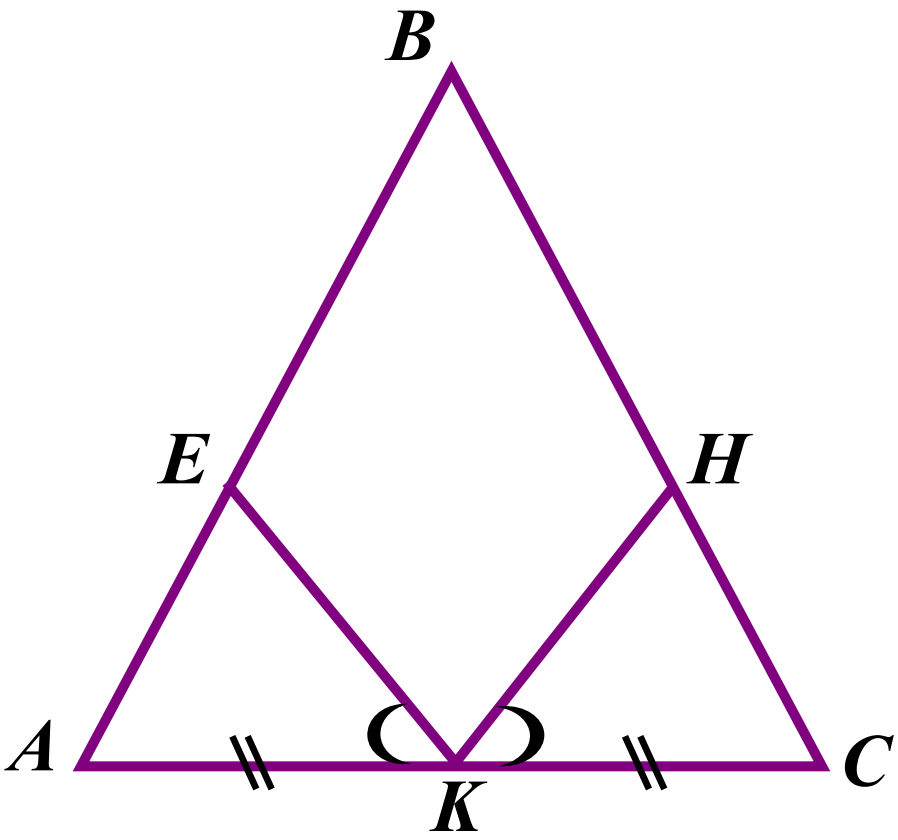

**Дано:** $AB = BC, AK = KC, \angle AKE = \angle CKH$

**Доказать:** $\Delta AKE = \Delta CKH$

## Подсказка (3)

**Равнобедренный треугольник?**

**Свойство равнобедренного треугольника?**

**Равенство треугольников**

**8.**

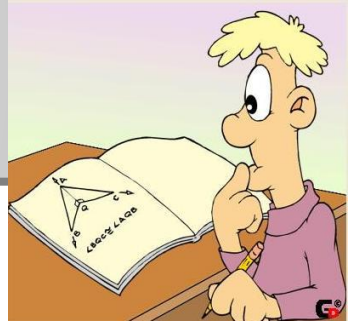

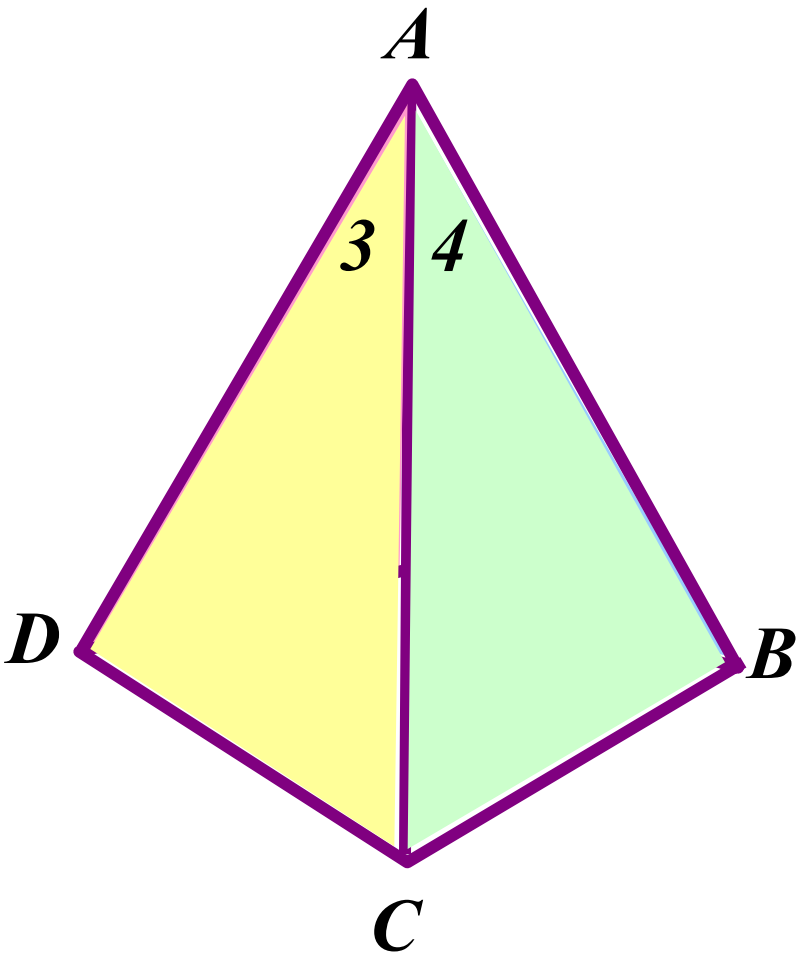

**Дано:** $\angle 1 = \angle 2, \angle 3 = \angle 4$

**Доказать:** $\Delta ABC = \Delta ADC$

## Подсказка (2)

**Доказать равенство треугольников *ABO* и *ADO*.**

**Доказать равенство треугольников *ABC* и *ADC*.**

**9.**

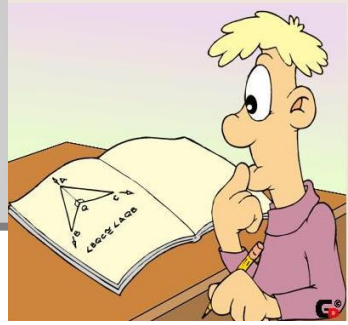

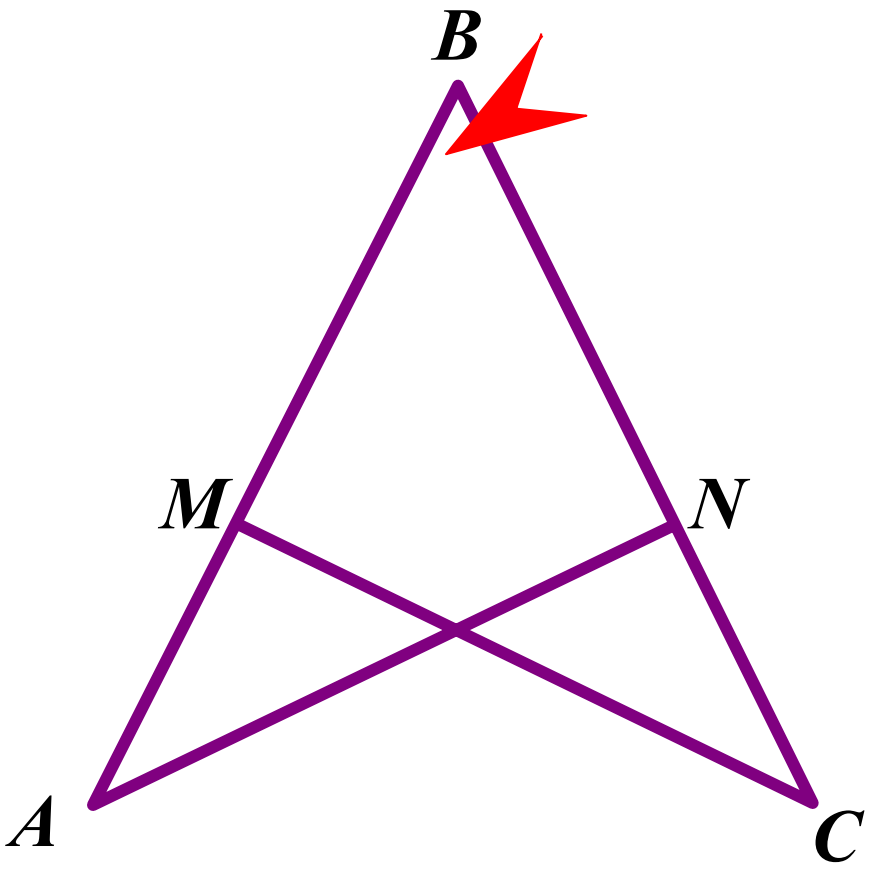

**Дано:** $AB = CB, \angle A = \angle C$

**Доказать:** $AM = CN$

## Подсказка (2)

**Необходимо доказать равенство треугольников *ABN* и *CBM*.**

**Из равенства треугольников сделать вывод о равенстве элементов**

**10.**

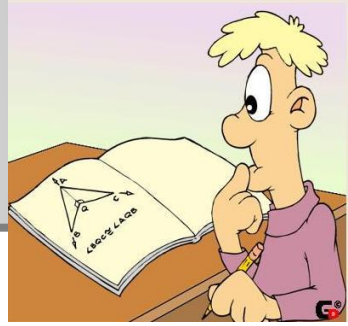

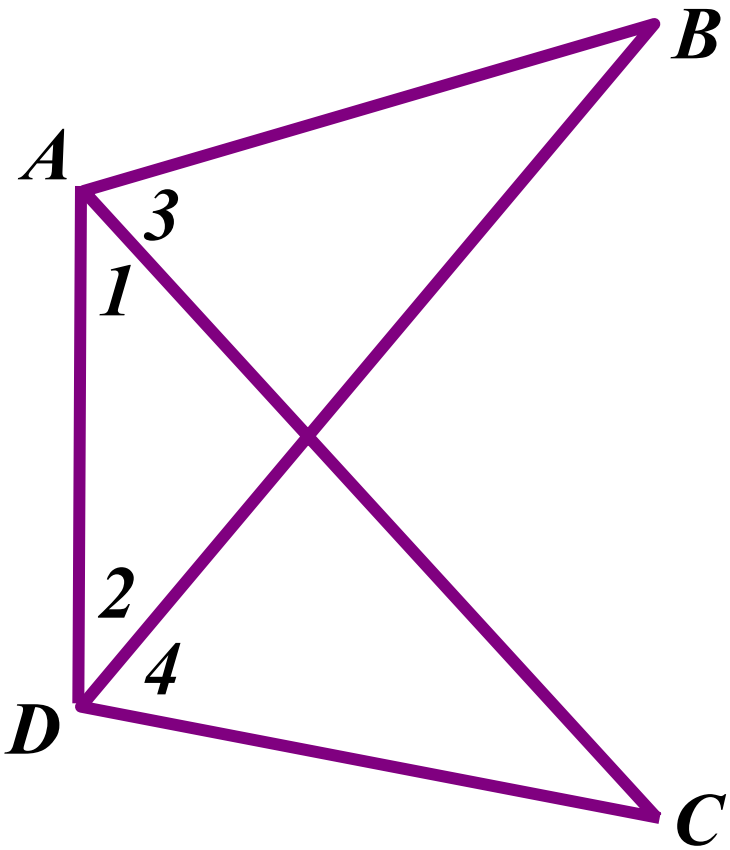

**Дано:** $\angle 1 = \angle 2, \angle 3 = \angle 4$

**Доказать:** $AB = DC$

## Подсказка (2)

**Необходимо доказать равенство треугольников *ABD* и *DCA*.**

**Обосновать равенство углов *BAD* и *CDA***

$$\Delta ABD = \Delta DCA \Rightarrow AB = DC$$

**Вывод**

**11.**

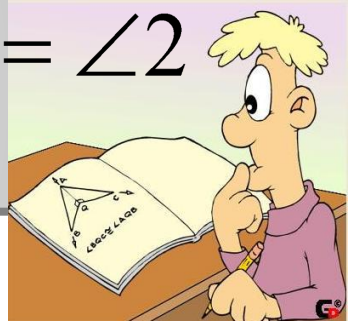

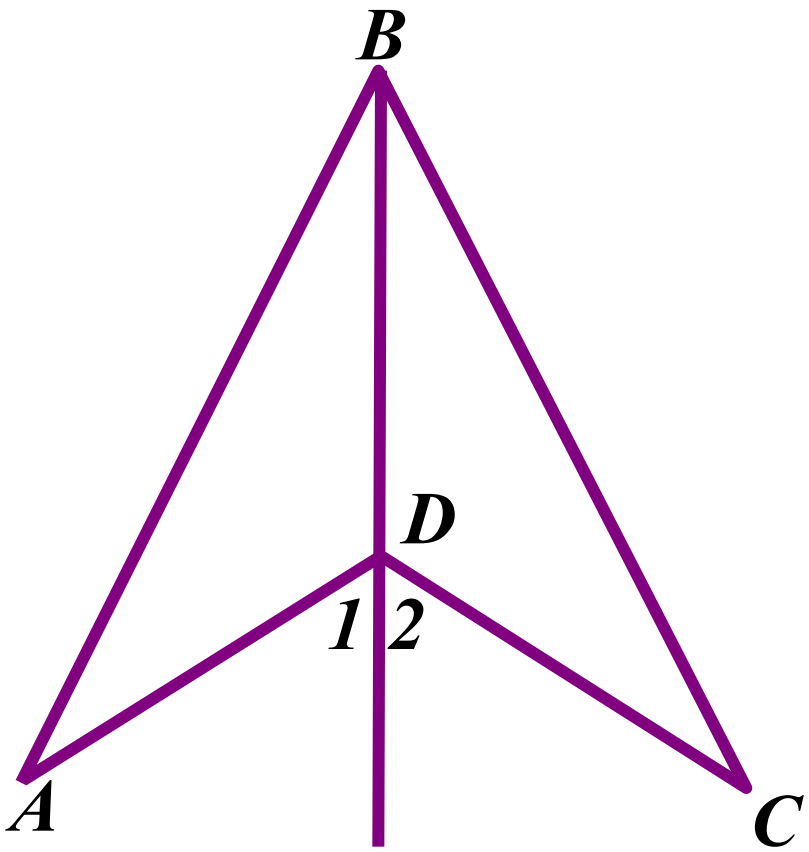

**Дано:** $BD$ – биссектриса $\angle ABC$, $\angle 1 = \angle 2$

**Доказать:** $AB = CB$

## Подсказка (3)

**Биссектриса угла?**

**Два угла равны, если смежные углы равны.**

**Доказать равенство треугольников *ABD* и *CBD*.**

**Вывод**

$$AB = CB$$

**12.**

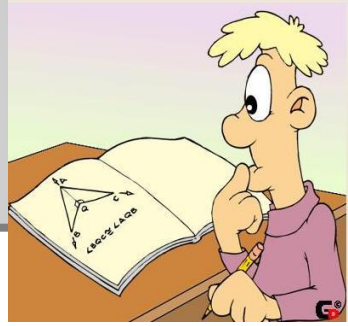

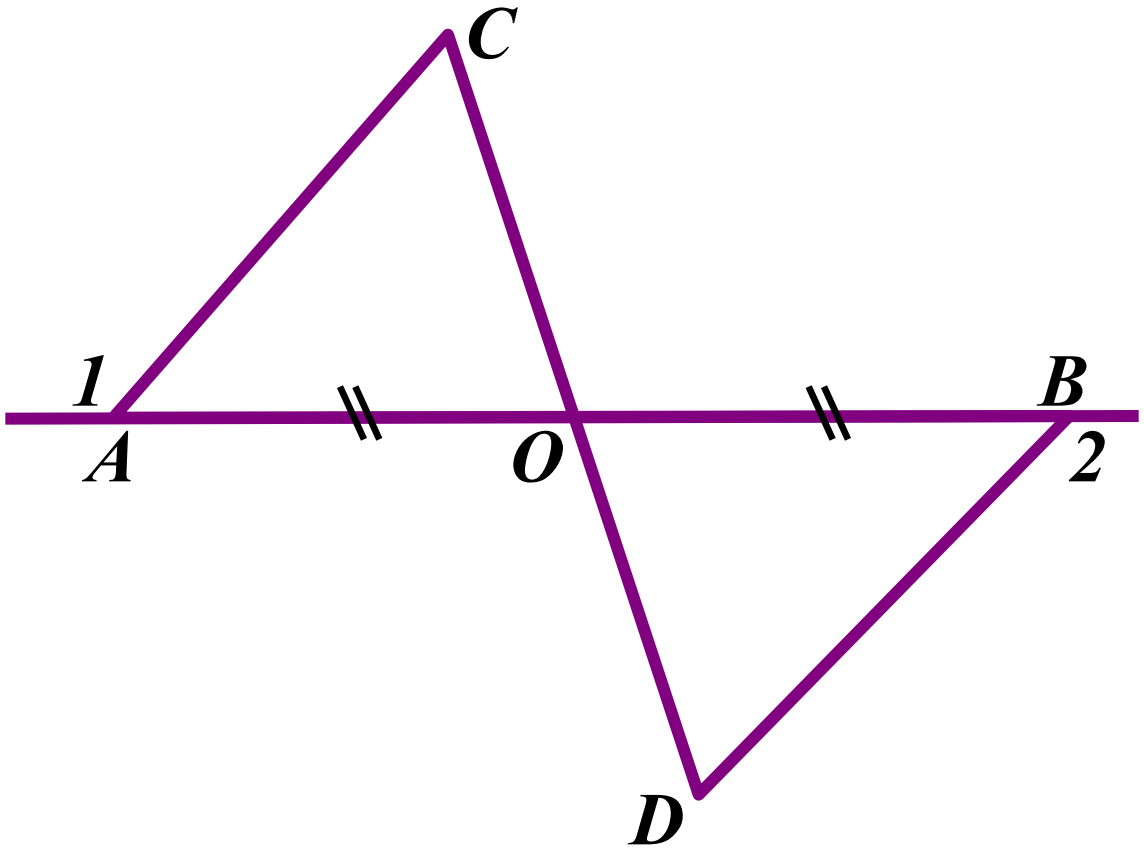

**Дано:** $AO = OB, \angle 1 = \angle 2$

**Доказать:** $\angle C = \angle D$

## Подсказка (3)

**Вертикальные углы**

**Два угла равны, если смежные углы равны.**

**Доказать равенство треугольников *ACO* и *BDO*.**

**Вывод**

$\angle C = \angle D$

**13.**

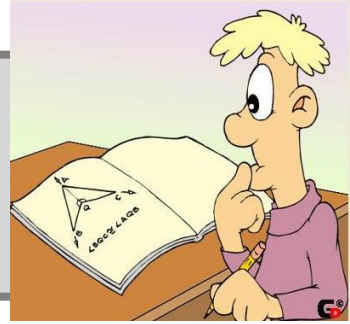

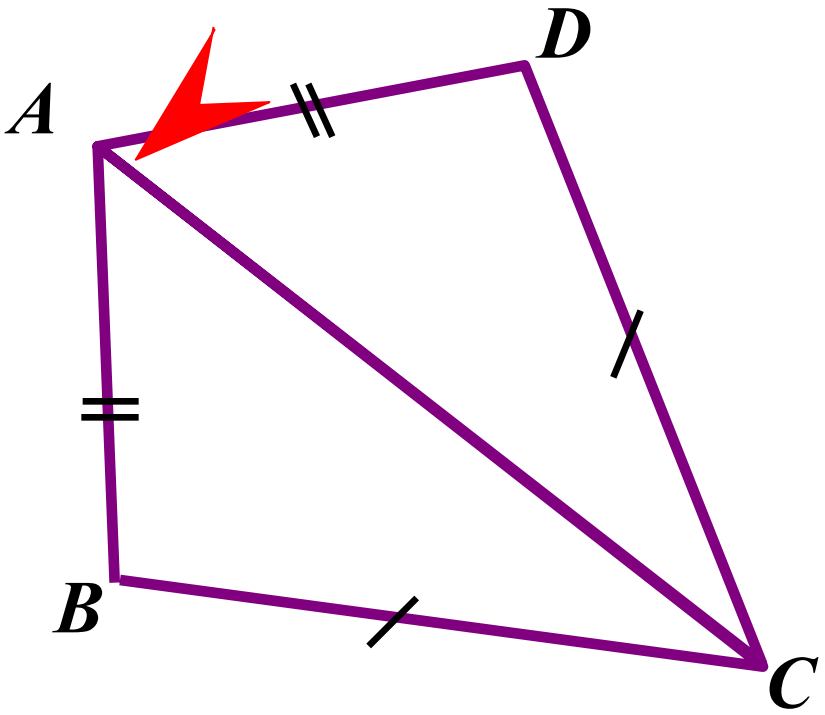

**Дано:** $AB = AD, BC = DC$

**Доказать:** $\Delta ABC = \Delta ADC$

**Подсказка (2)**

**Доказать равенство треугольников**

$$\Delta ABC = \Delta ADC$$

**Вывод**

**По трём сторонам.**

**14.**

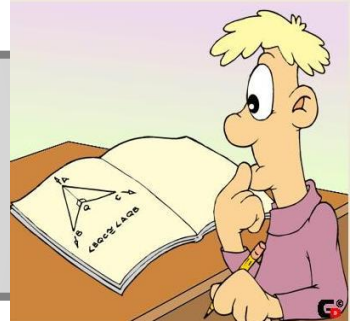

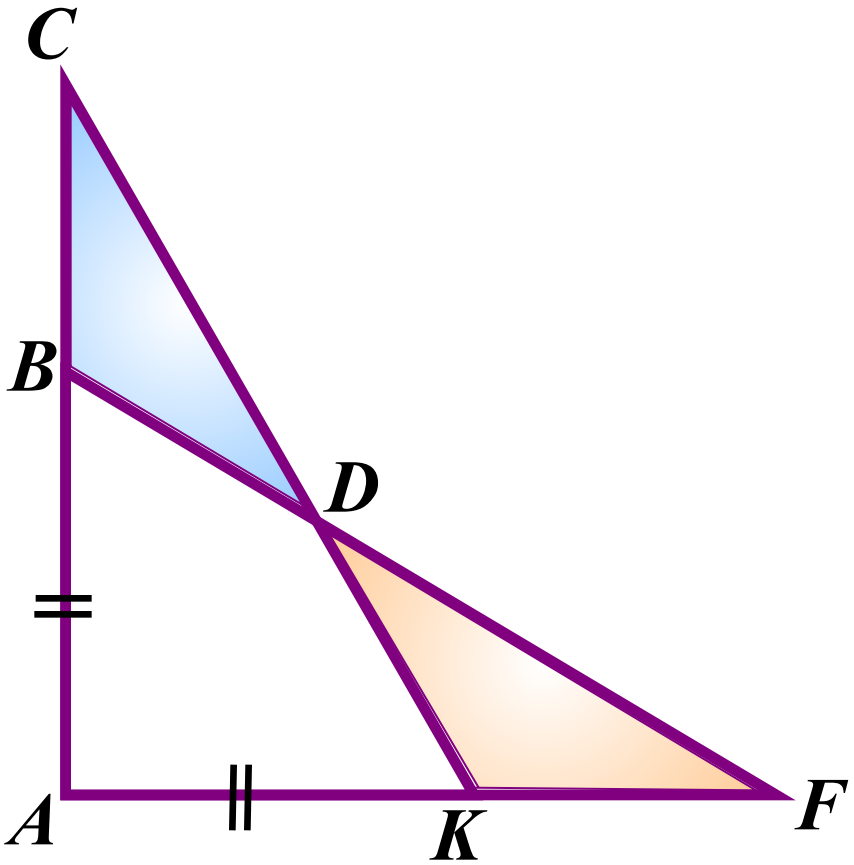

**Дано:** $AB = AK, \Delta BCD = \Delta KFD$

**Доказать:** $\Delta ACK = \Delta AFB$

## Подсказка (2)

**Какие выводы можно сделать из равенства треугольников?**

**Доказать равенство треугольников *ACK* и *AFB*.**

$$\Delta ACK = \Delta AFB$$

## Вывод

**По трём сторонам.**

**15.**

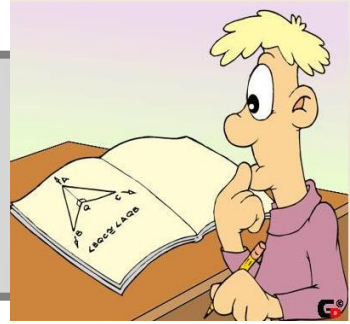

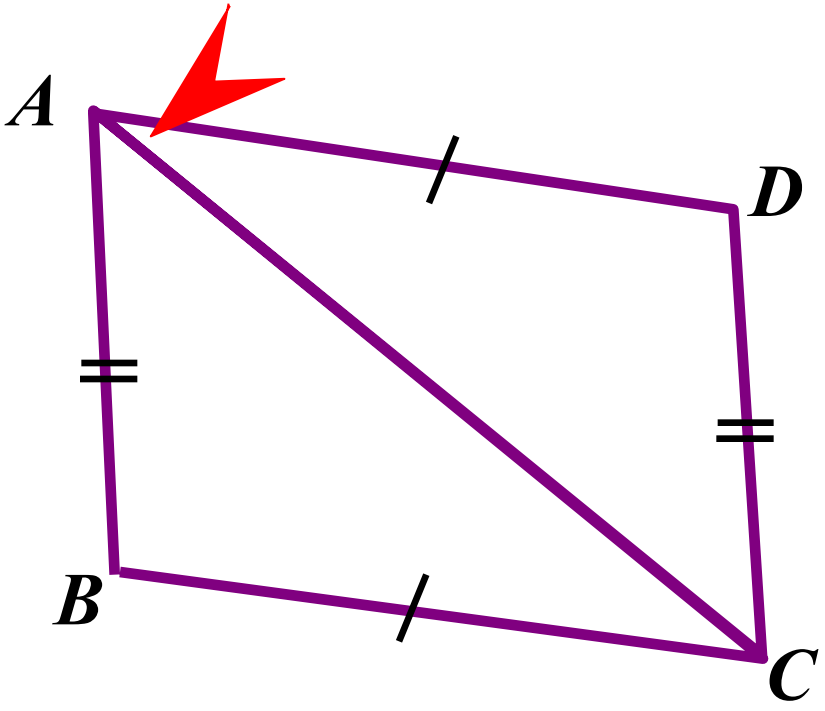

**Дано:** $P_{ABC} = 15см, P_{ABCD} = 18см$

**Найти:** $AC$

**Подсказка (3)**

**Доказать равенство Треугольников *ABC* и *CDA*.**

**Что называют периметром треугольника?**

**Ответ**

$$AC = 6см$$

**16.**

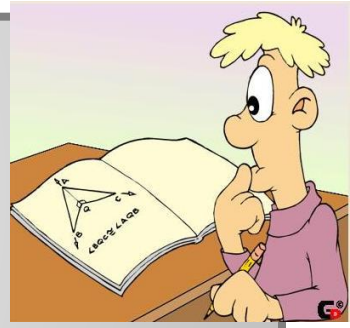

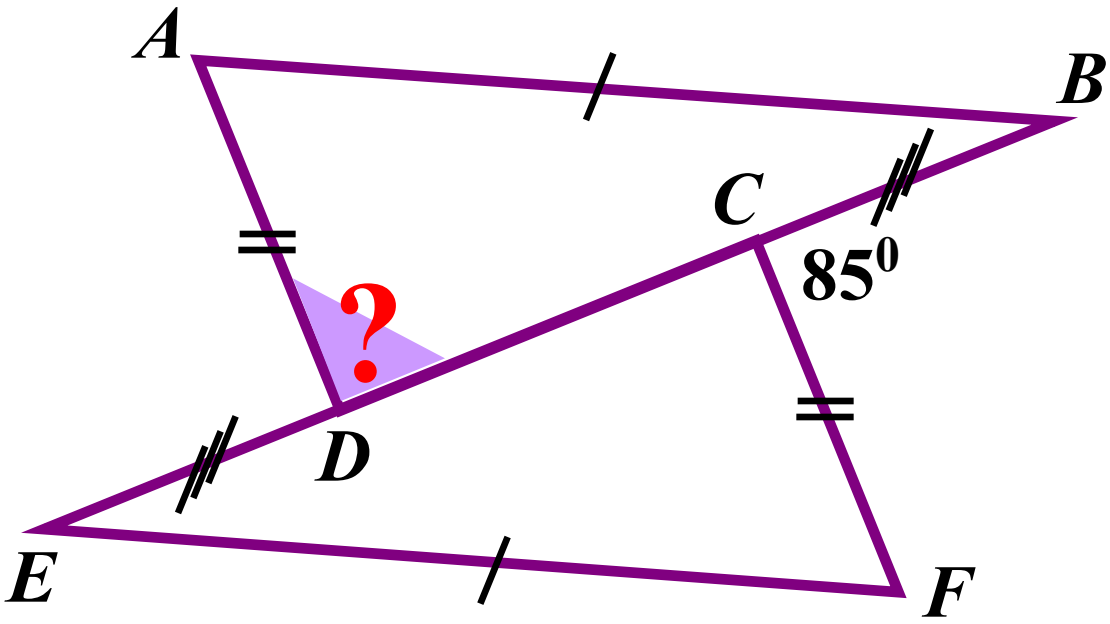

**Дано:** $AB = EF, CA, CF = AD, CB =$
$\angle BCF = 85^0$

**Найти:** $\angle ADB$

## Подсказка (3)

**Доказать равенство треугольников *ADB* и *FCE***

**Какой вывод можно сделать из равенства треугольников?**

**Смежные углы?**

**Ответ**

$\angle ADB = 95^0$

**17.**

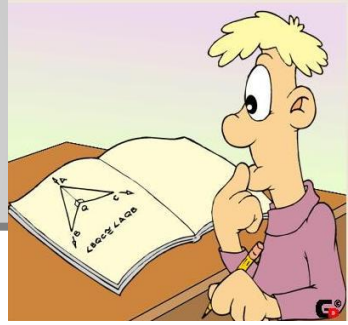

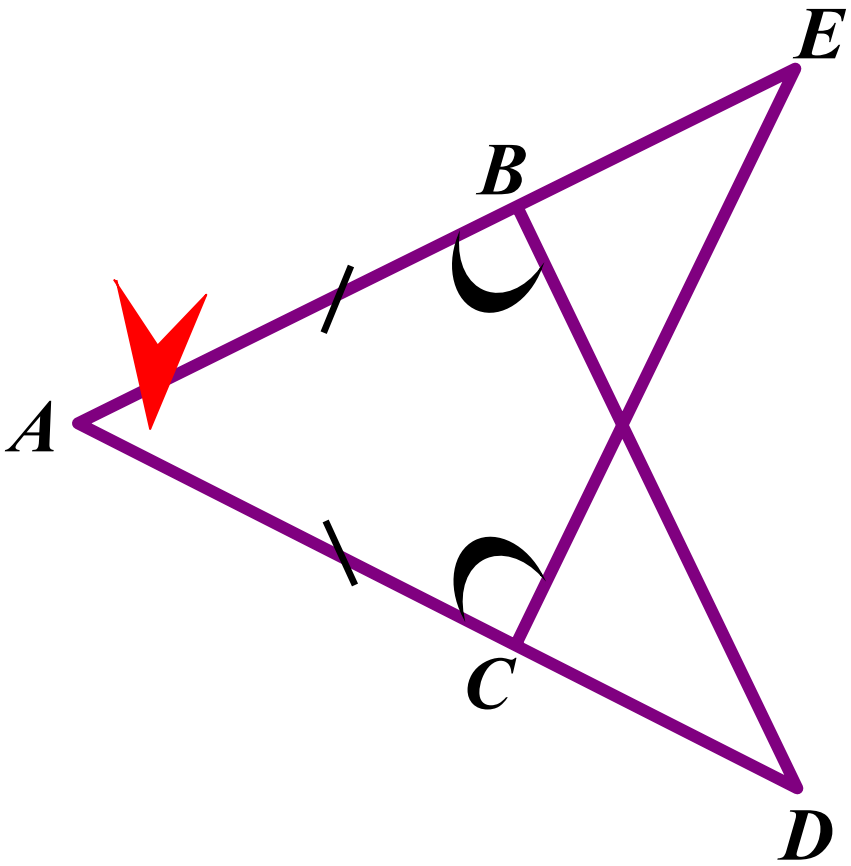

**Дано:** $AB = AC, \angle ACE = \angle ABD$

**Доказать:** $\Delta ACE = \Delta ABD$

**Подсказка (2)**

**Доказать равенство Треугольников *ABD* и *ACE*.**

$$\Delta ACE = \Delta ABB$$

**Вывод**

**По стороне и прилежащим к ней углам.**

**18.**

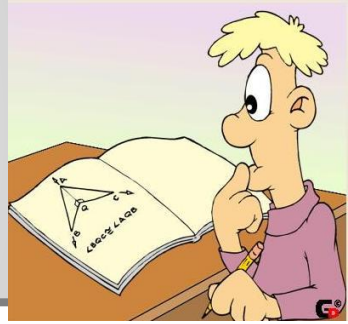

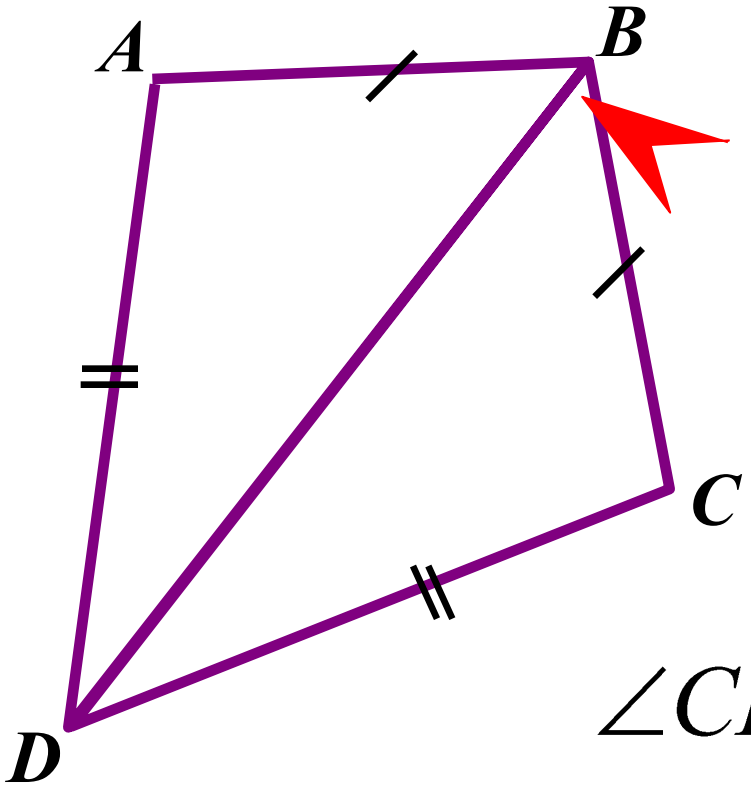

**Дано:** $AB = BC, AD = DC$

$\angle ABD = 63^0, \angle ADB = 37^0$

**Найти:** $\angle CBD, \angle CDB$

**Подсказка (2)**

**Доказать равенство треугольников**

$$\angle CBD = \angle ABD = 63^0$$

$$\angle CDB = \angle ADB = 37^0$$

**Ответ**

# Решение задач по готовым чертежам.

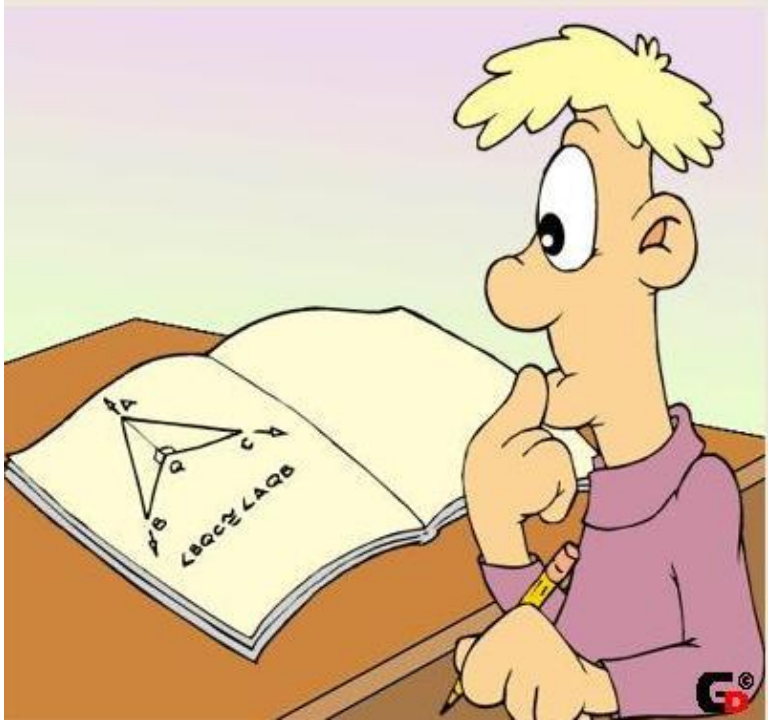

Необходимо по рисунку записать условие задачи и ответить на поставленный вопрос.
В задачах подсказки отсутствуют.

19 20 21 22

**19.**

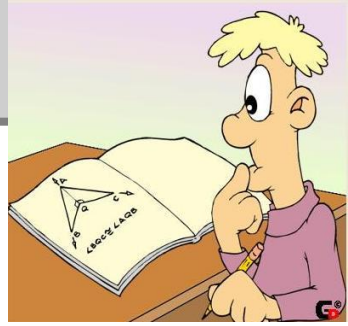

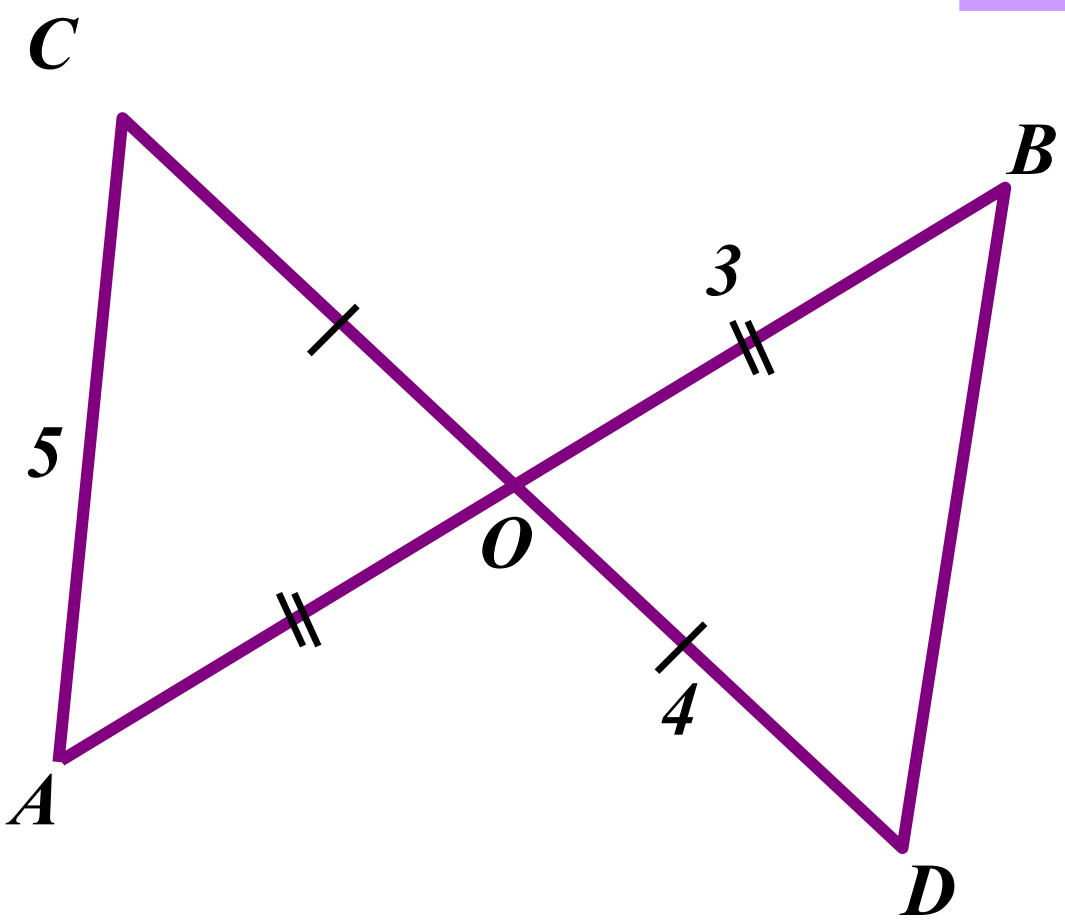

# Найти: $P_{CAO}$

**20.**

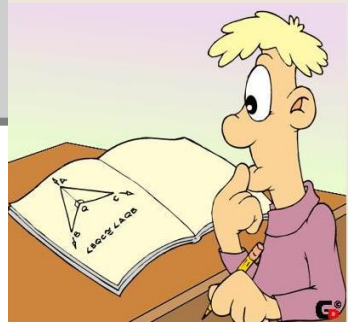

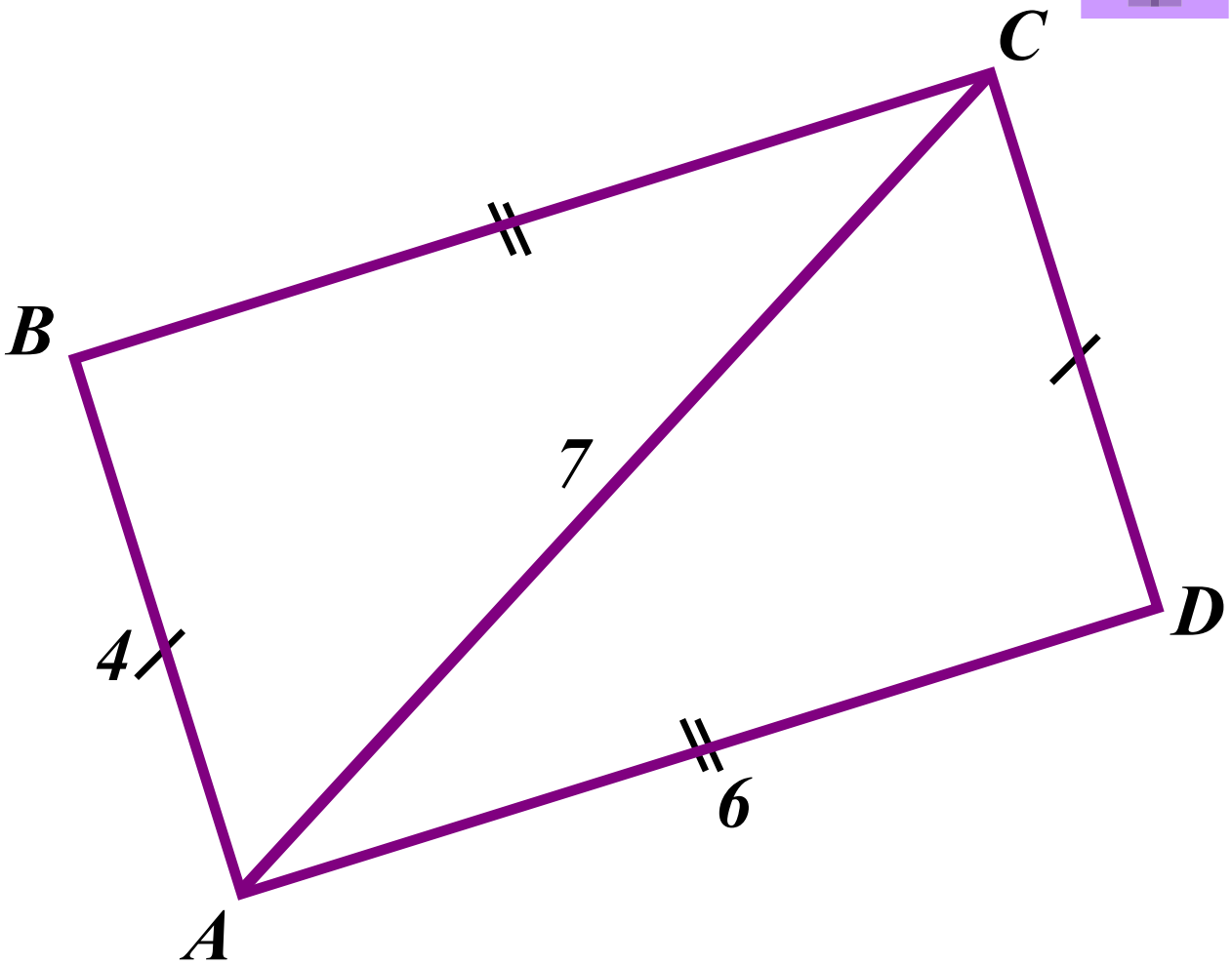

# Найти: $P_{ADC}$

**21.**

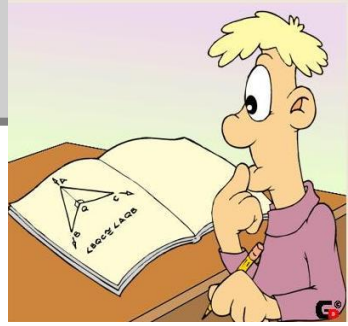

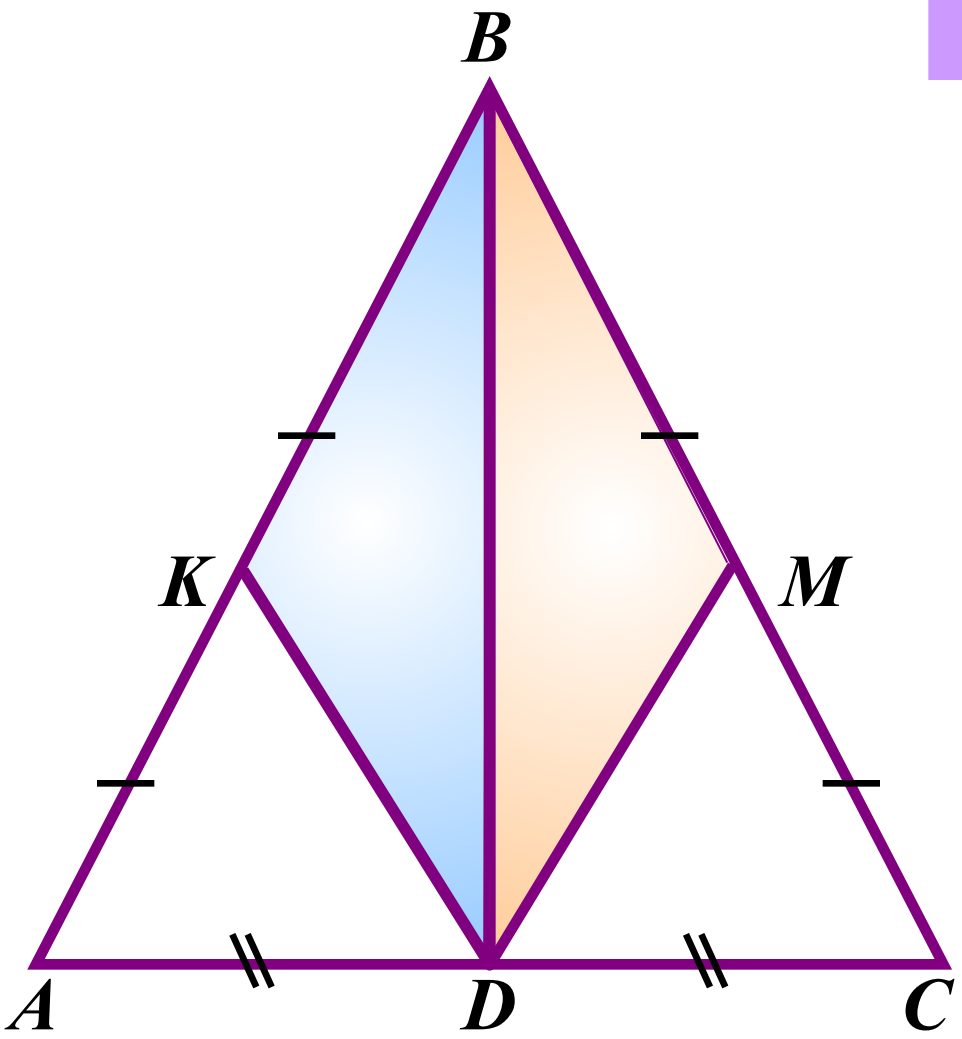

**Доказать:** $\Delta BKD = \Delta BMD$

**22.**

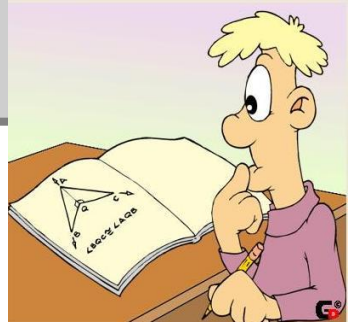

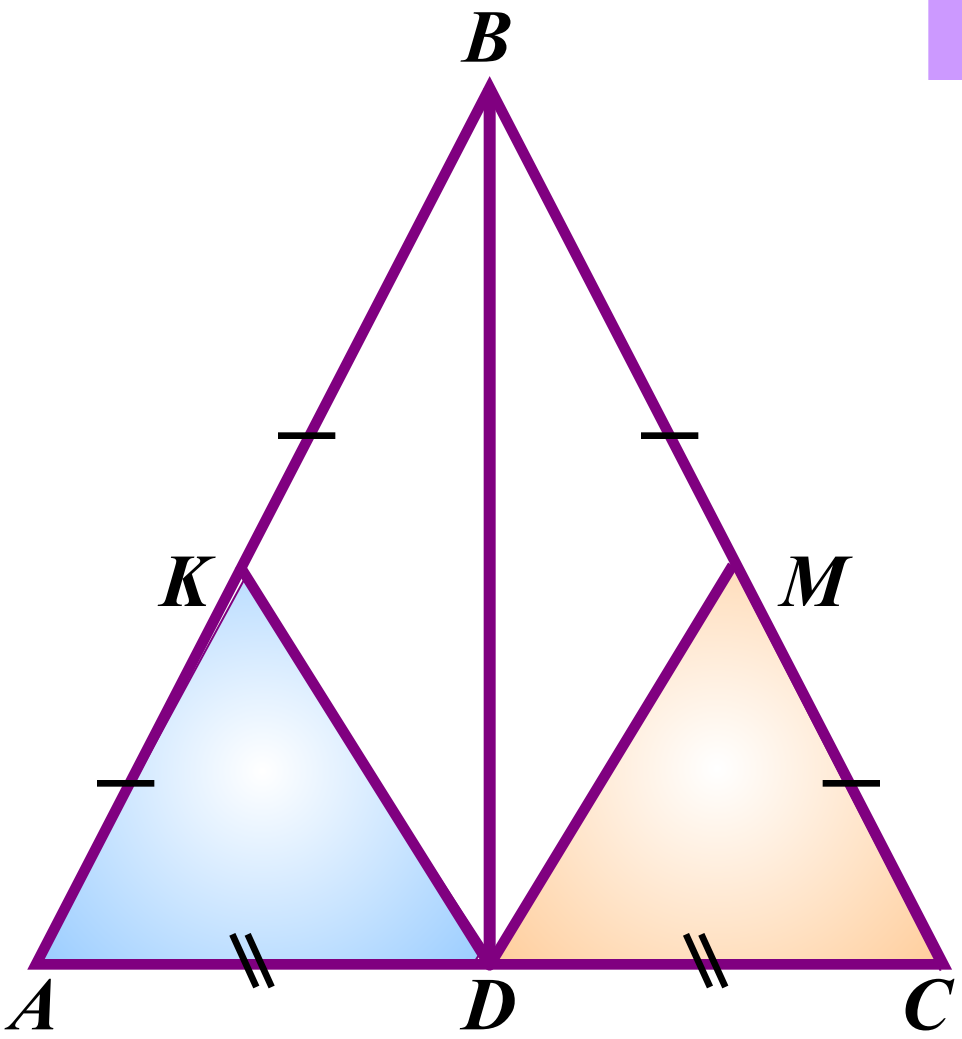

# Доказать: $\Delta AKD = \Delta CMD$

23.

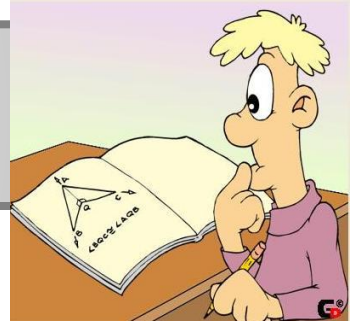

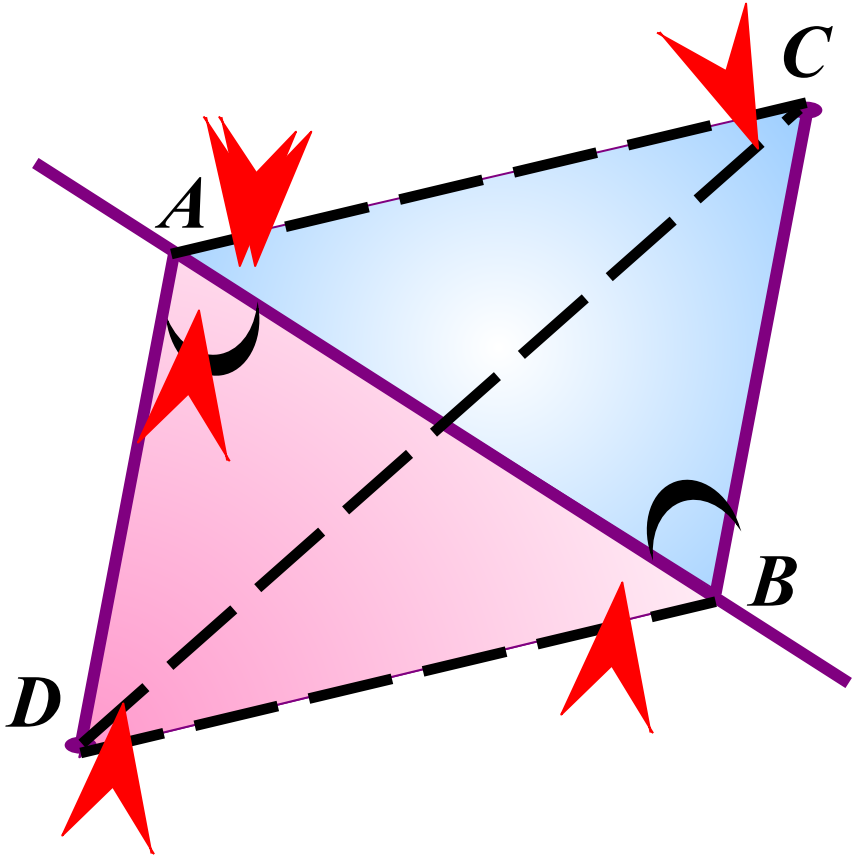

# Какие из высказываний верные?

## Подсказки

$\Delta CAD = \Delta BDA$ **1.**

$\angle DBA = \angle CAB$ **2.**

$\angle BAD = \angle BAC$ **3.**

$\angle ADB = \angle BCA$ **4.**

**24.**

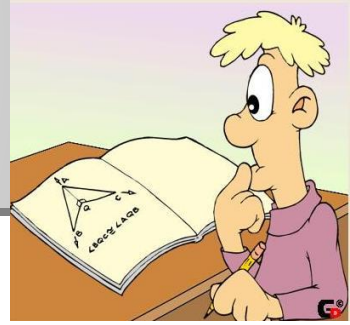

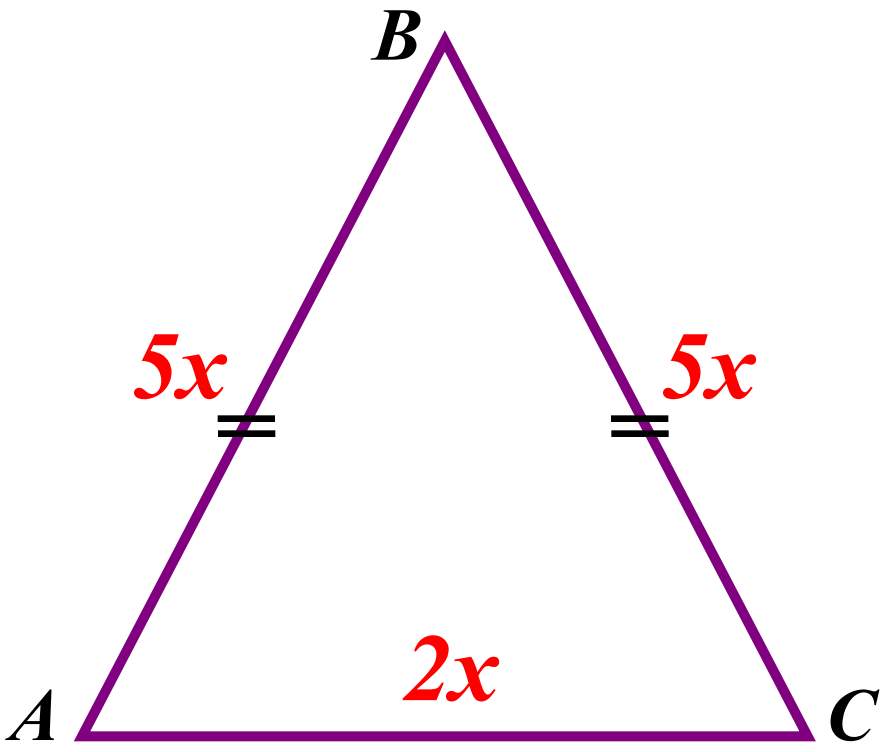

**Дано:** $\Delta ABC$ – равнобедренный

$P_{ABC} = 48$см, $AB : AC = 5 : 2$

**Найти стороны треугольника.**

**Подсказка (2)**

**Определение равнобедренного треугольника?**

**Что называют периметром треугольника?**

**Ответ**

$AB = CB = 20$см

$AC = 8$см

**25.**

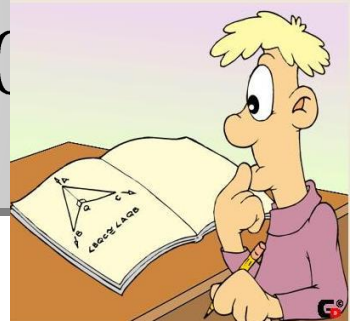

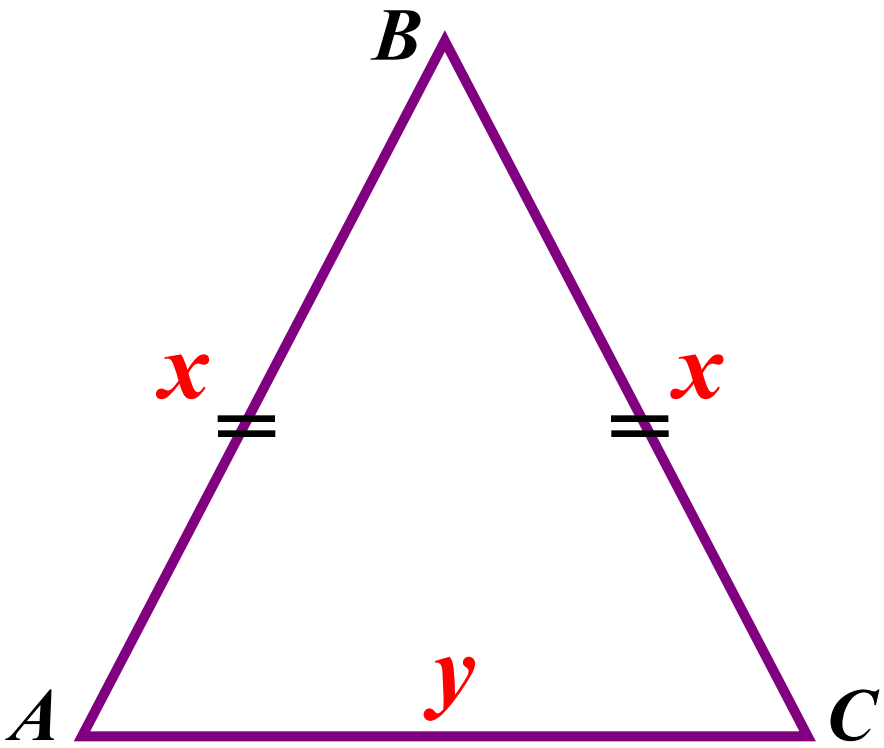

**Дано:** $\Delta ABC$ – равнобедренный
$P_{ABC} > AC$ в 4раза, $P_{ABC} > AB$ на 1(
**Найти стороны треугольника.**

**Подсказка (2)**

**Что называют периметром треугольника?**

**Составить и решить систему уравнений.**

**Ответ**

$6см, 6см, 4см$

**26.**

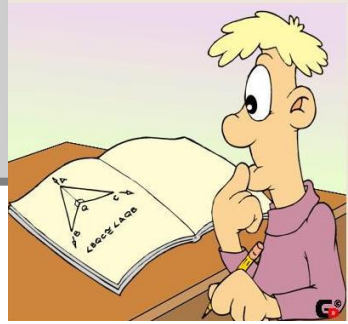

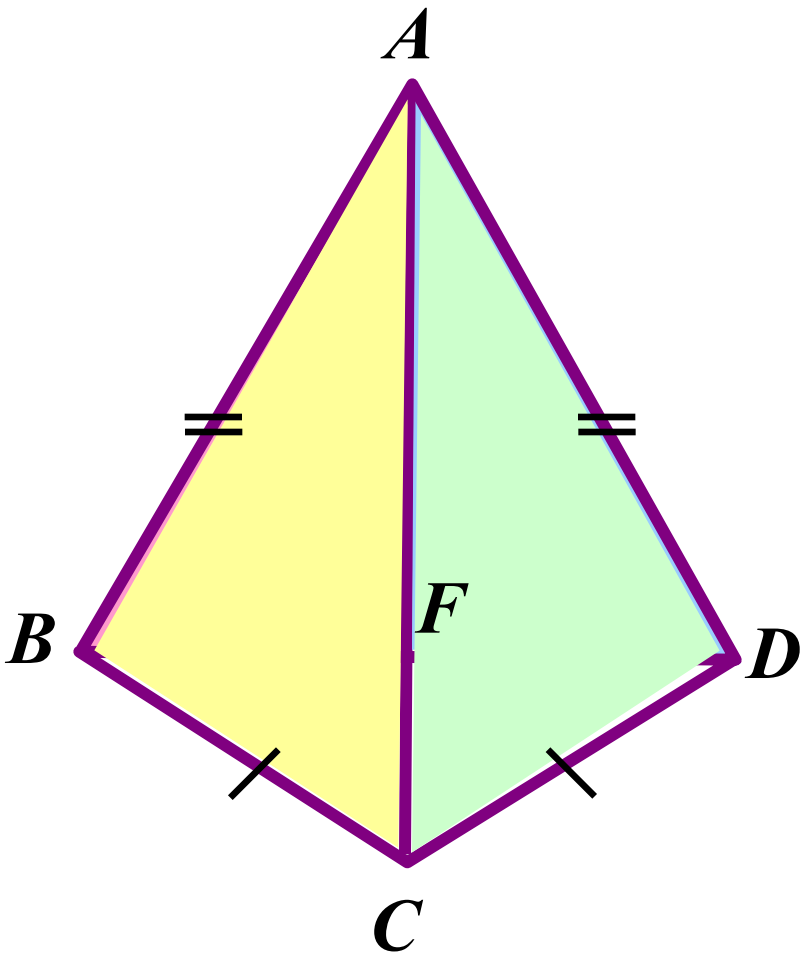

**Дано:** $AB = AD, BC = DC$

**Доказать:** $AC \perp BD$

## Подсказка (3)

**Доказать равенство треугольников *ABC* и *ADC*.**

**Доказать равенство треугольников *ABF* и *ADF*.**

**Другое решение?**

# Периметр треугольника.

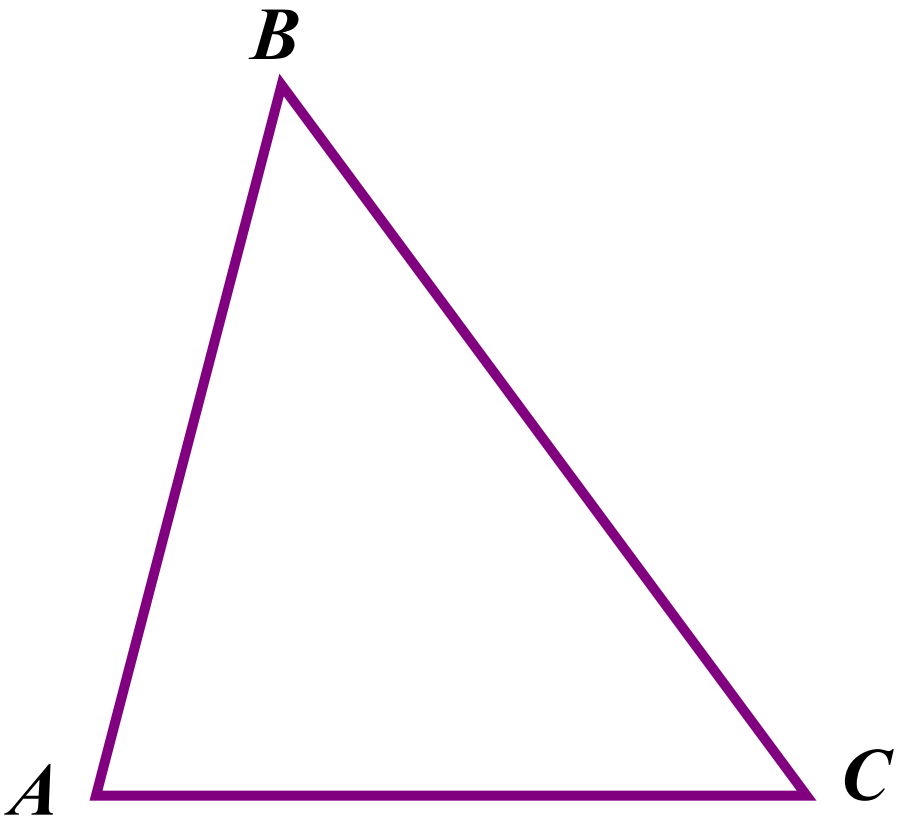


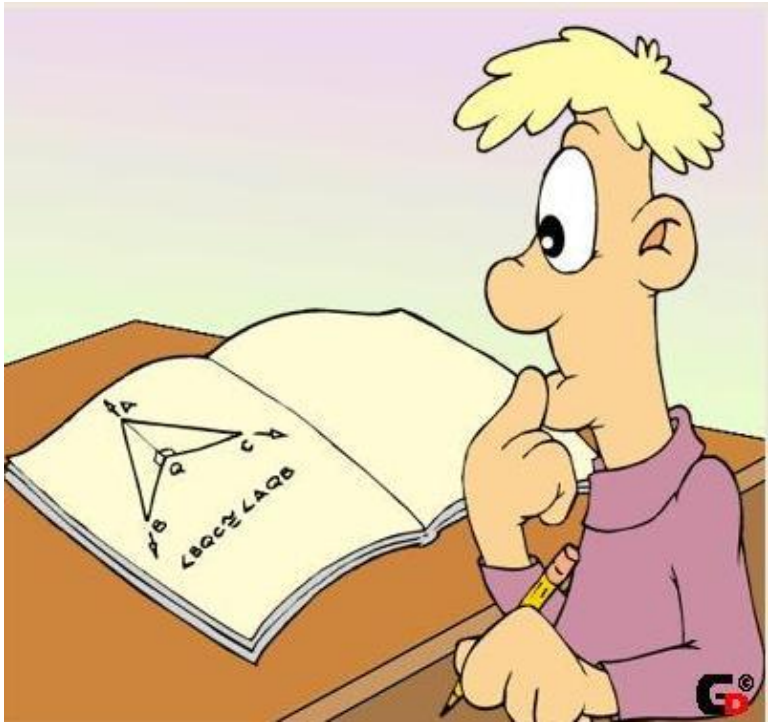

$$P_{ABC} = AB + BC + AC$$

Prezentacii.com

# Используемые ресурсы:

1. Н.Ф.Гаврилова «Поурочные разработки по геометрии 7 класс. Универсальное издание. Москва «Вако» 2006г.

2. Картинка: http://matematikagpl.ucoz.ru/2.jpg

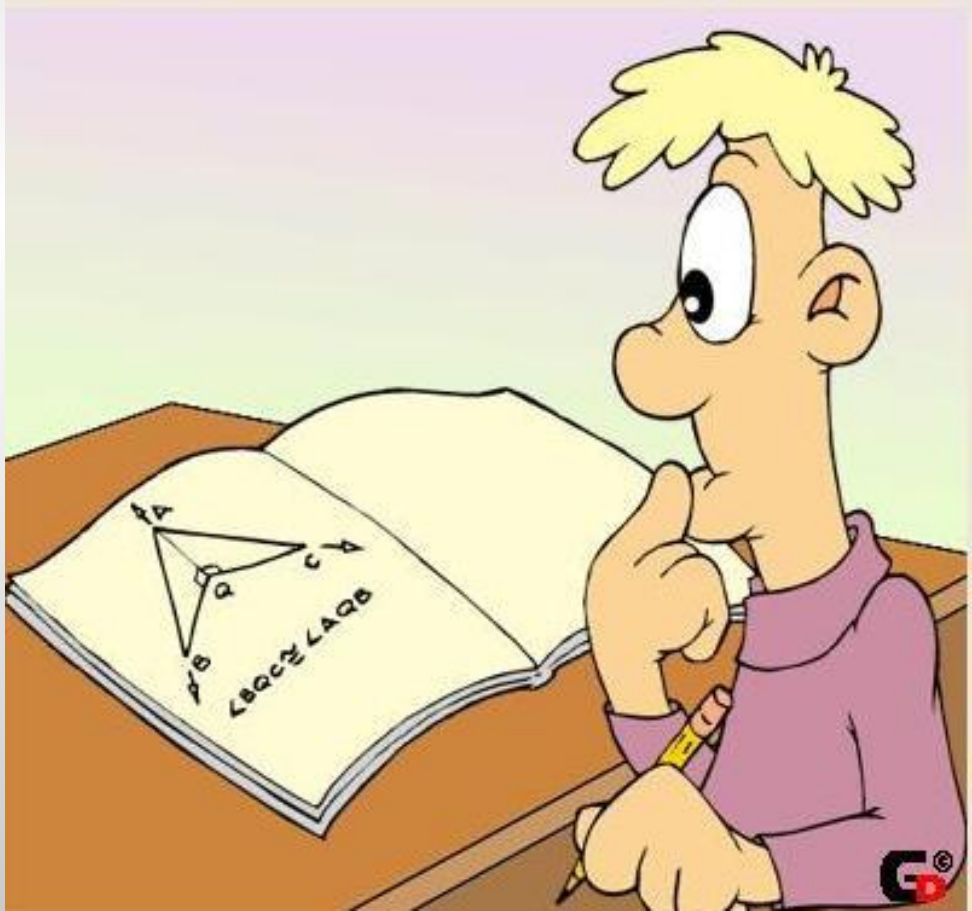