Prezented.Ru

Прямоугольный параллелепипед. Куб.

Новикова Ольга Геннадиевна.
Учитель математики ГОУ СОШ
№ 531 г. Москвы

Прямоугольный параллелепипед, куб

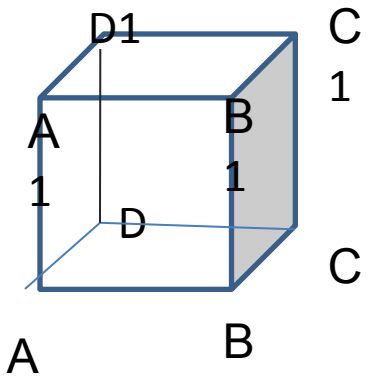

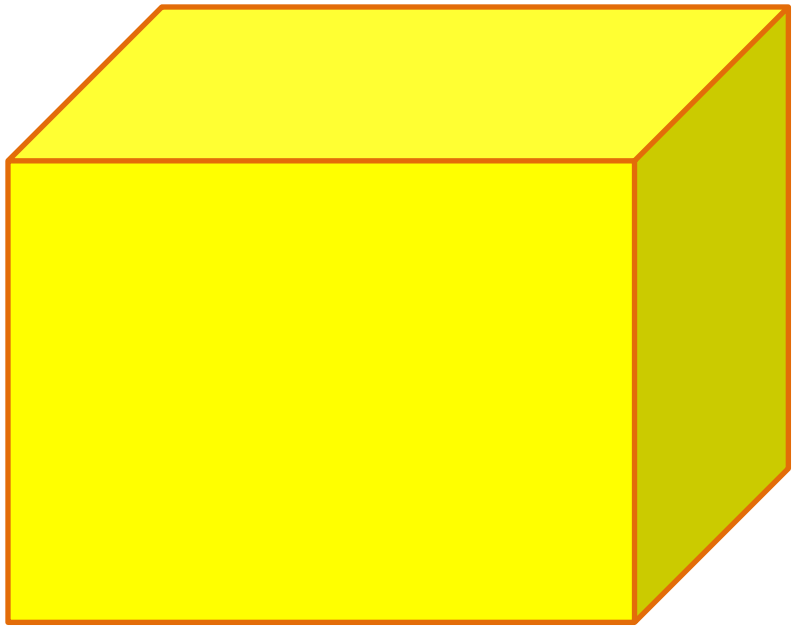

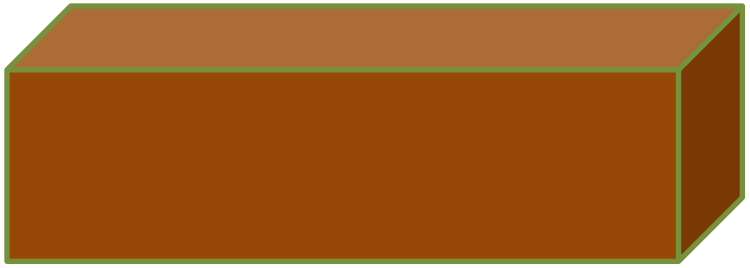

Х,Х*1* – вершины *(8)*
ХК,КК*1*- рёбра *(12)*
ХХ*1*К*1*К, ХХ*1*У*1*-грани *(6)*

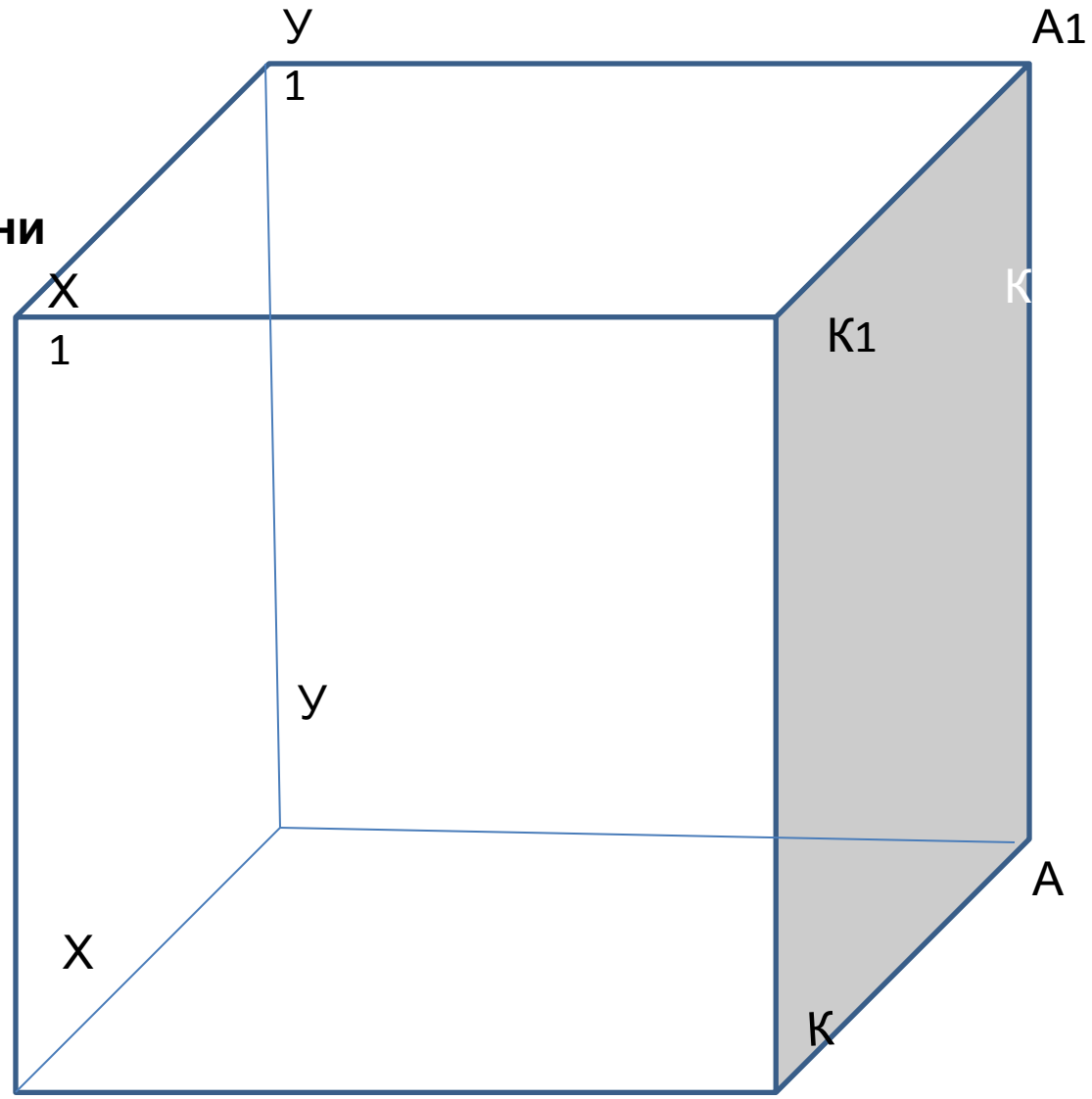

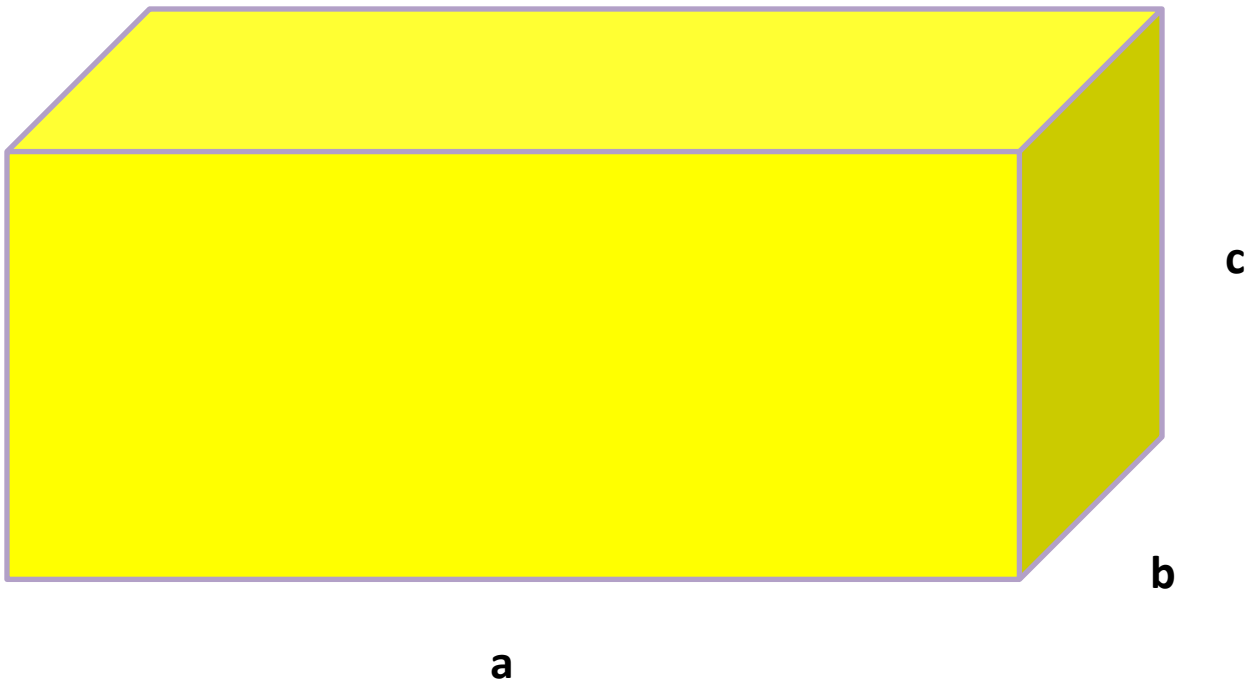

$$\mathcal{V} = abc$$

$$\mathcal{L} = 4a + 4b + 4c$$

$$S = 2ab + 2bc + 2ac$$

$$\mathcal{V}=a^3$$

$$\mathcal{S}=6a^2$$

$$\mathcal{L}=12a$$

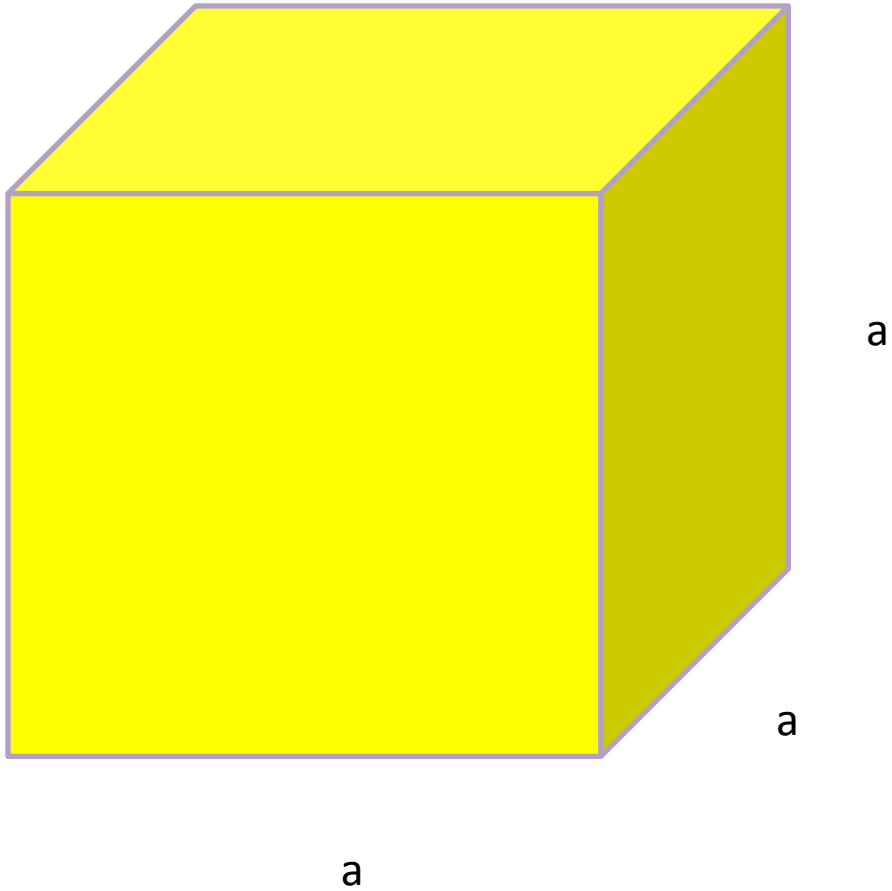

$\mathcal{V}$?

$\mathcal{S}$?

$\mathcal{L}$?

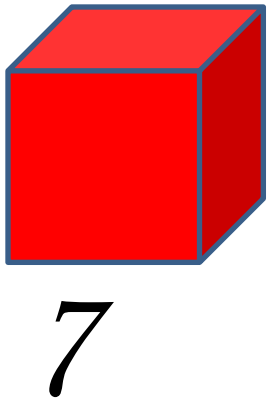

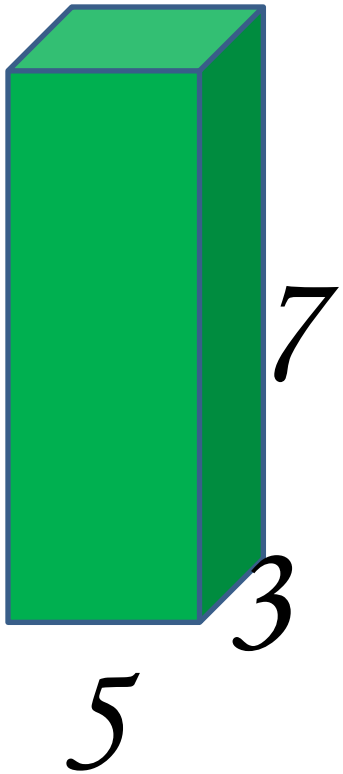

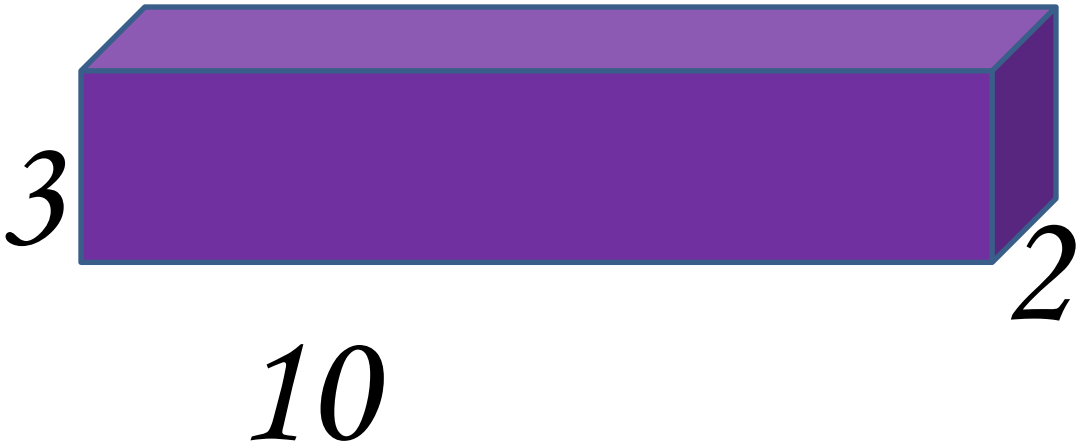

Prezented.Ru

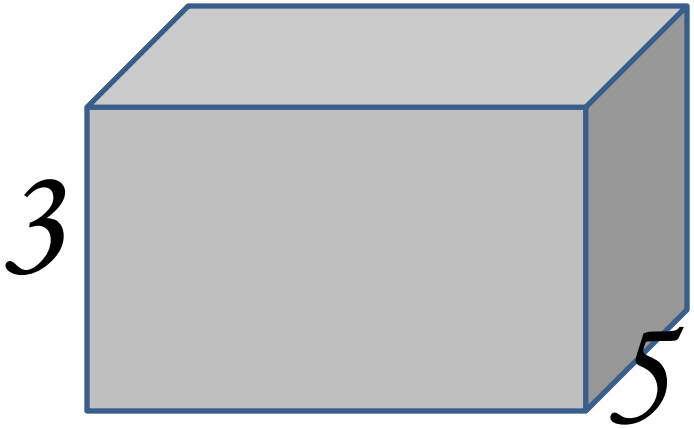

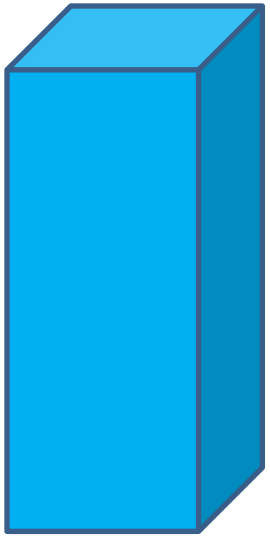

$V = 90 м^3$

Найдите площадь стен

Найдите S полной поверхности, если нижняя грань – квадрат со

1 **вариант**

*1.***Найдите объём куба с ребром** *7***дм**.

*2.***Найдите объём прямоугольного параллелепипеда**, **если длина** *4***см**,

ширина *2***см**, **высота** *3***см**.

*3.***Объём спортивного зала** *320* **м**^{3}, **высота** *4***м**,**длина** *10***м**. **Найдите площадь стен**.

2 **вариант**

*1.***Найдите объём куба с ребром** *6***см**.

*2.***Найдите объём прямоугольного параллелепипеда**, **если длина** *5***см**, **ширина** *2***см**,

высота *3***см**.

*3.***Объём комнаты** *105***м**^{3}, **высота комнаты** *3***м**, **ширина** *5***м**. **Найдите площадь стен**.