Основные Формы рельефа Земли

Содержание темы:

1. Рельеф.
2. Внутренние процессы в земной коре.
3. Внешние процессы на поверхности Земли.
4. Формы рельефа:
   а) горы
   б) равнины

Рельеф – неровности земной поверхности.

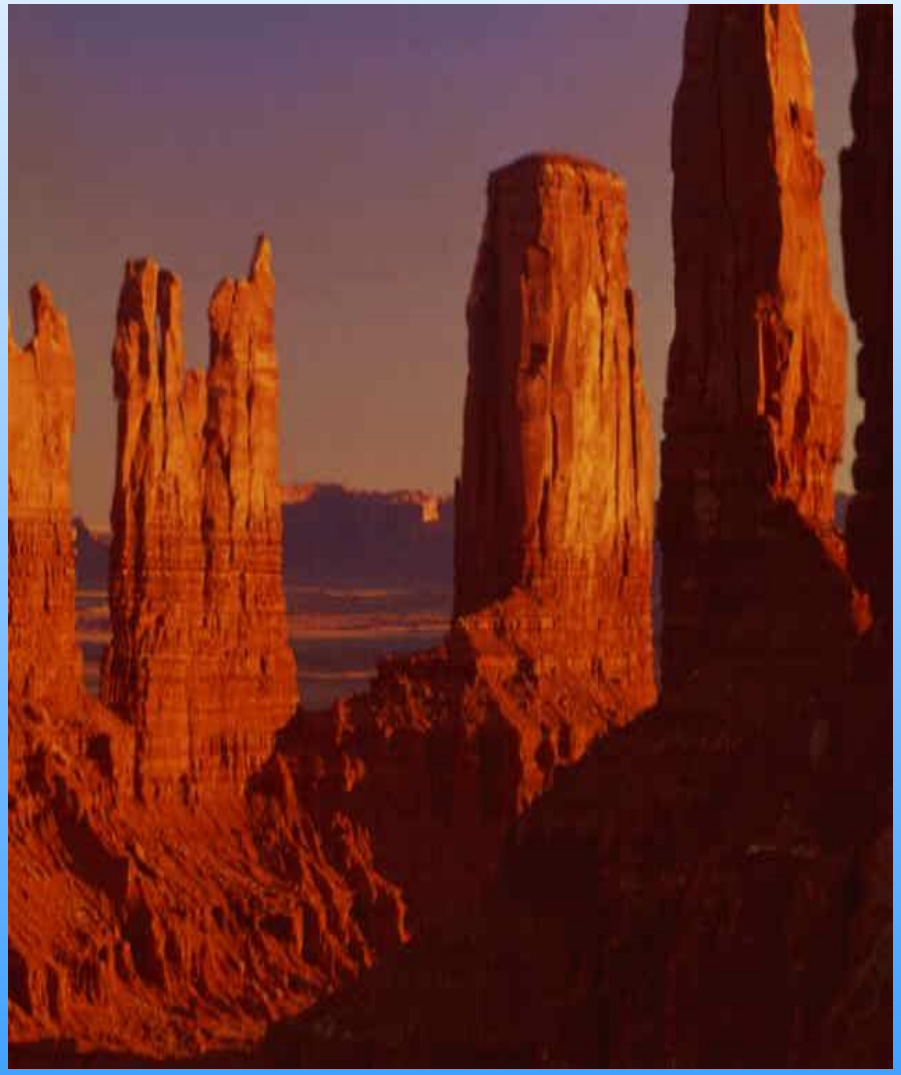

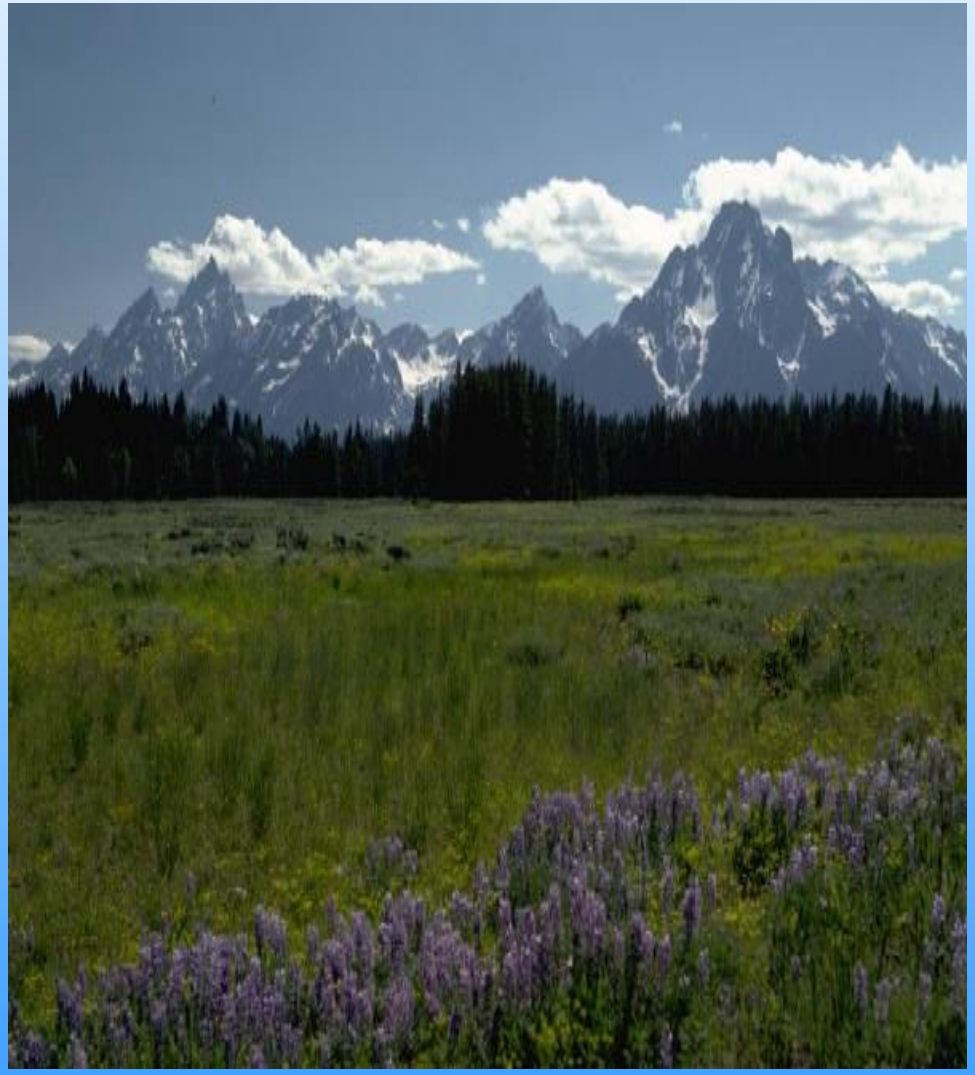

Физическая карта полушарий

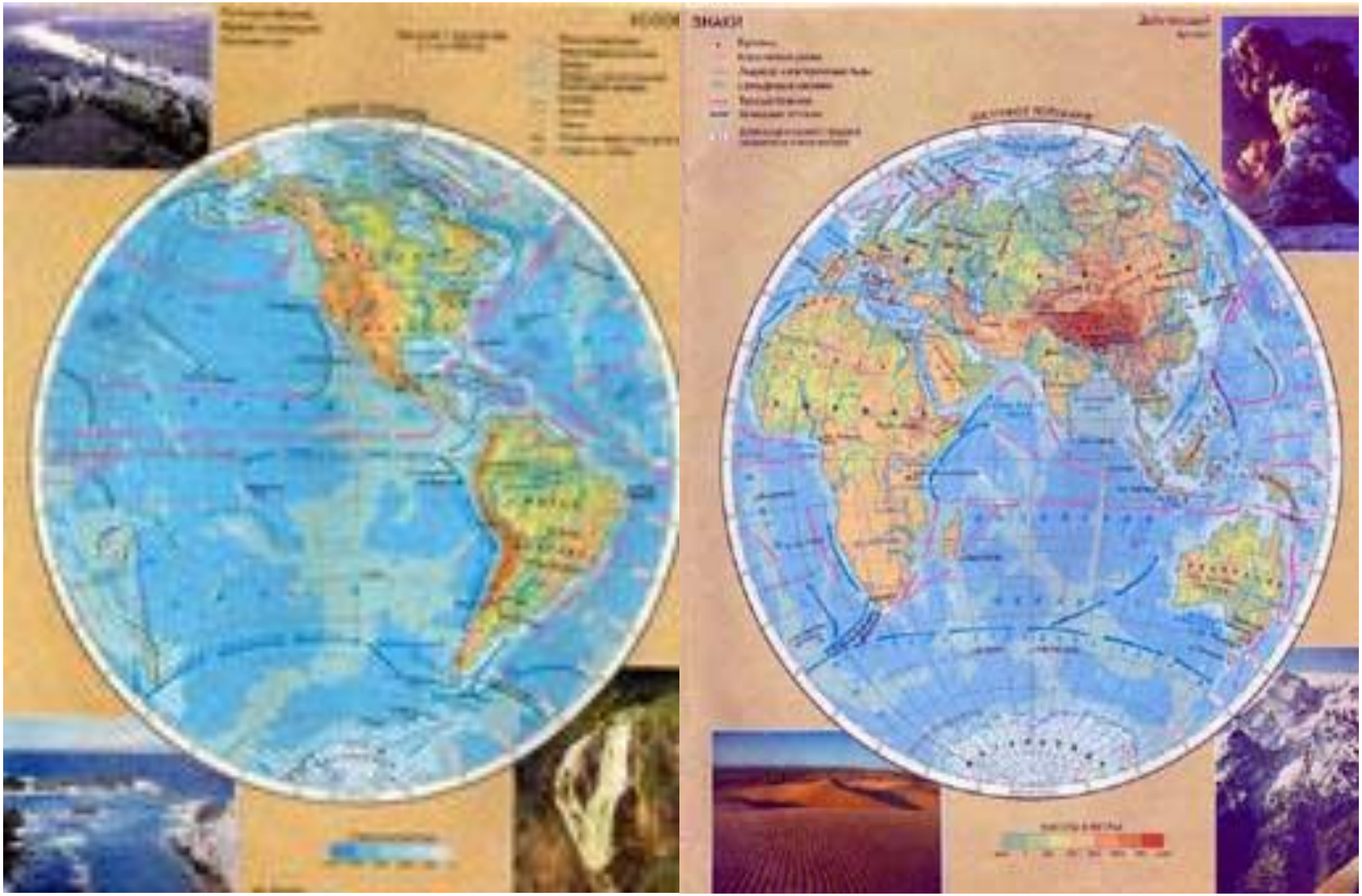

На карте горы окрашены в желто-коричневые тона.
Равнины окрашены в цвета от светло- до темно-зеленого.

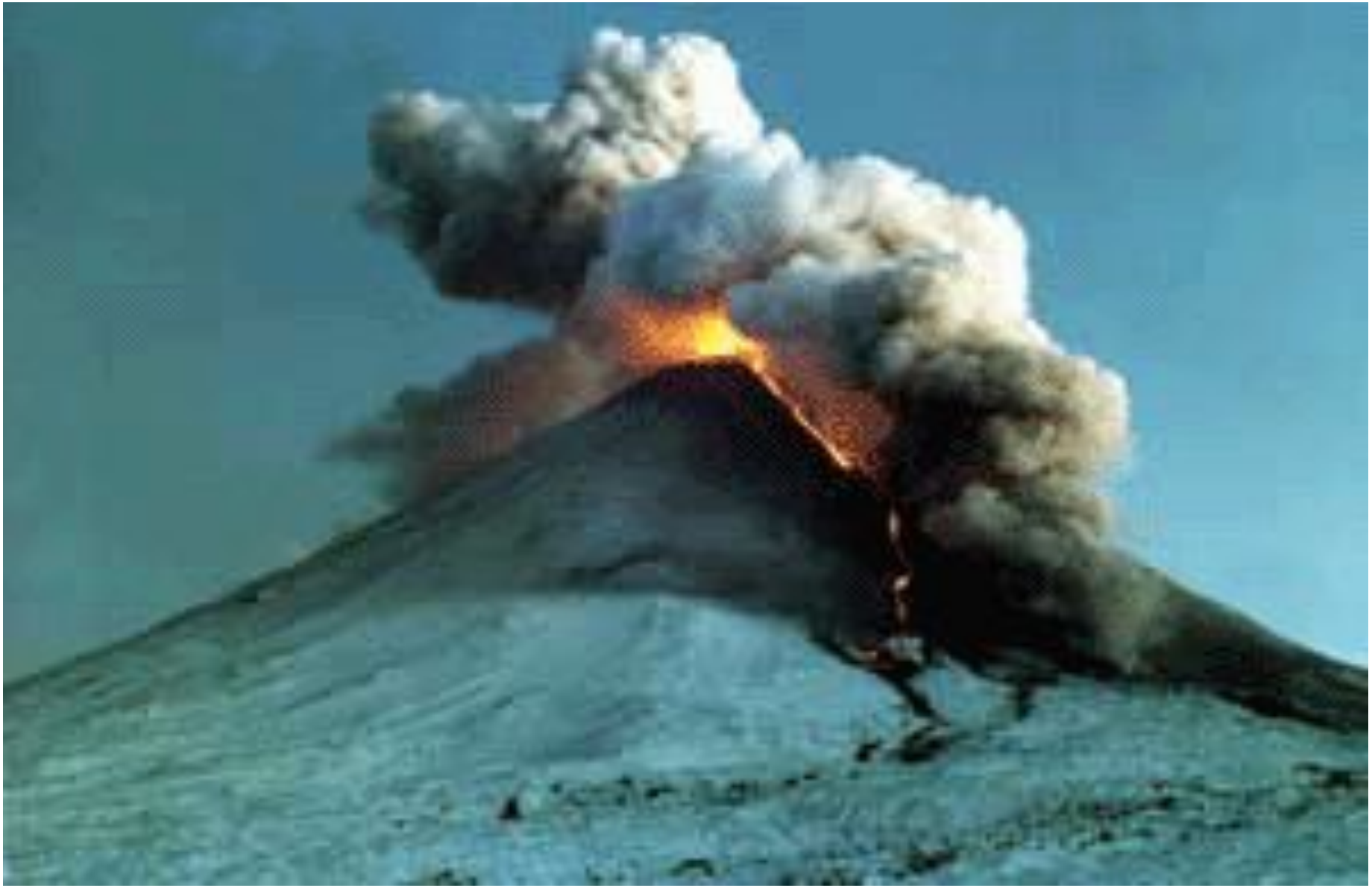

<u>Внутренние силы –</u>

они создают неровности земной поверхности.

В результате движения земной коры образуются горы

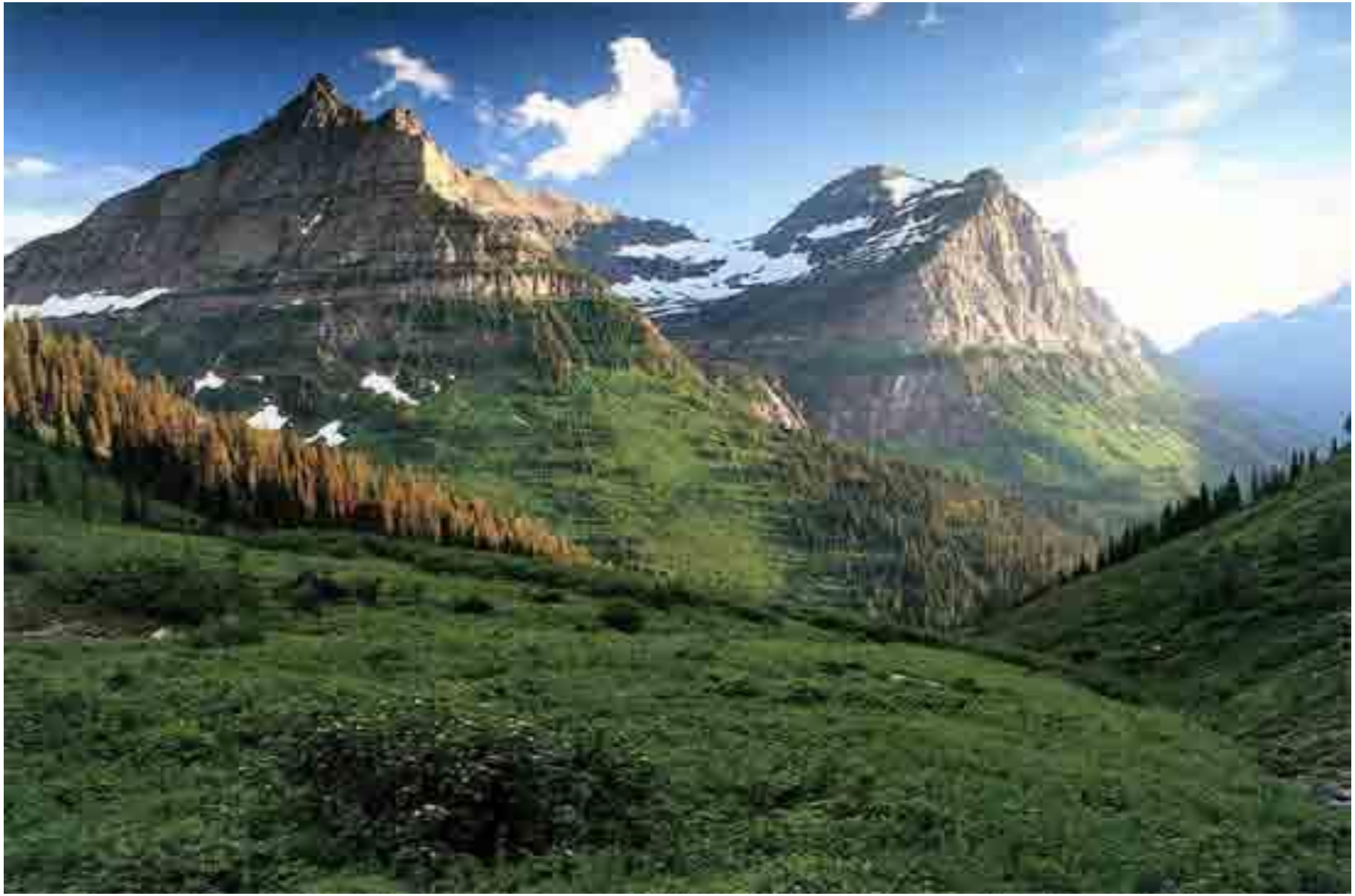

На изменение рельефа оказывают влияние:

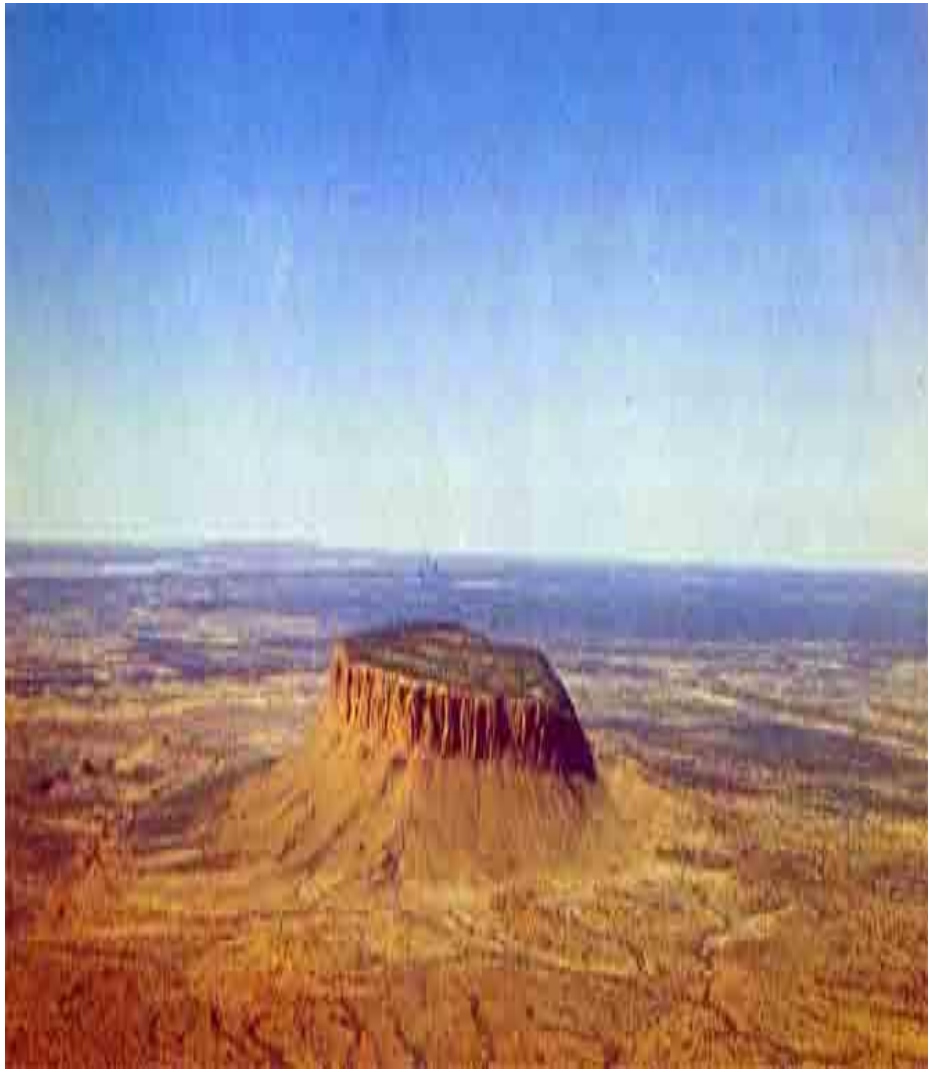

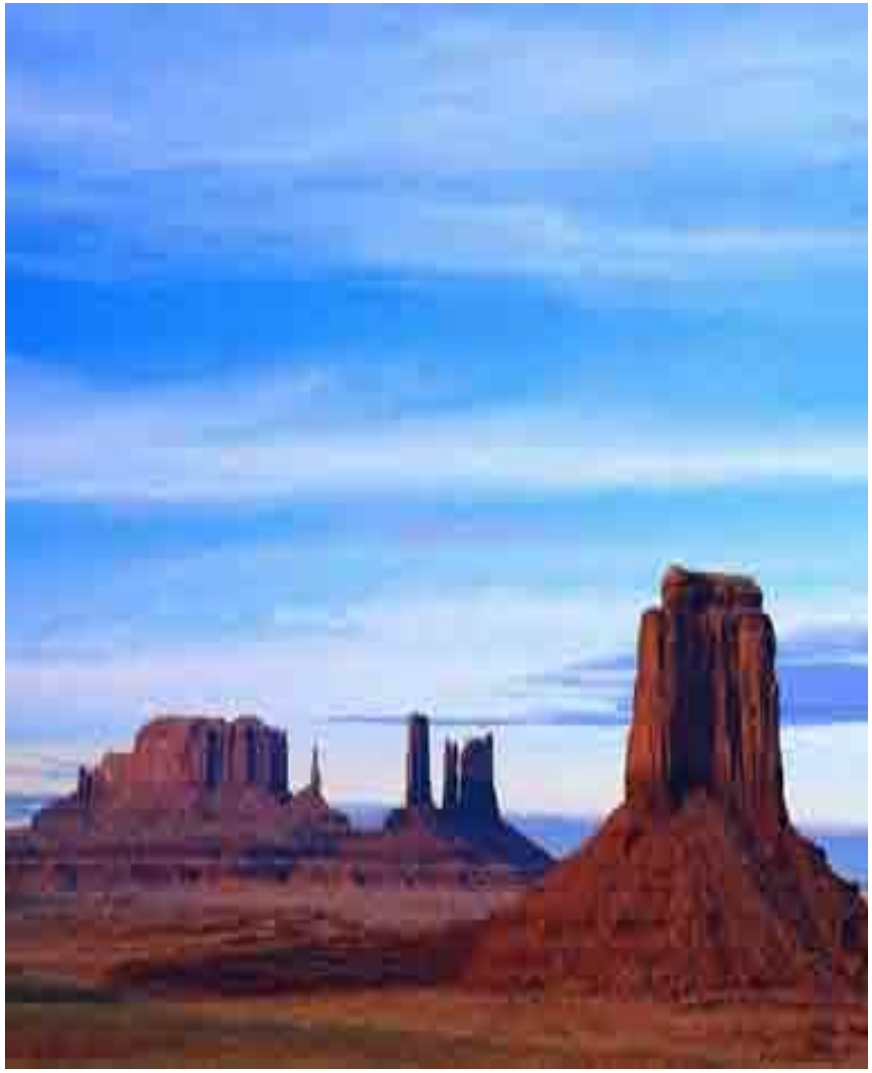

<u>Внешние силы</u> – они выравнивают земную поверхность.

При воздействии внешних сил горы принимают причудливые формы

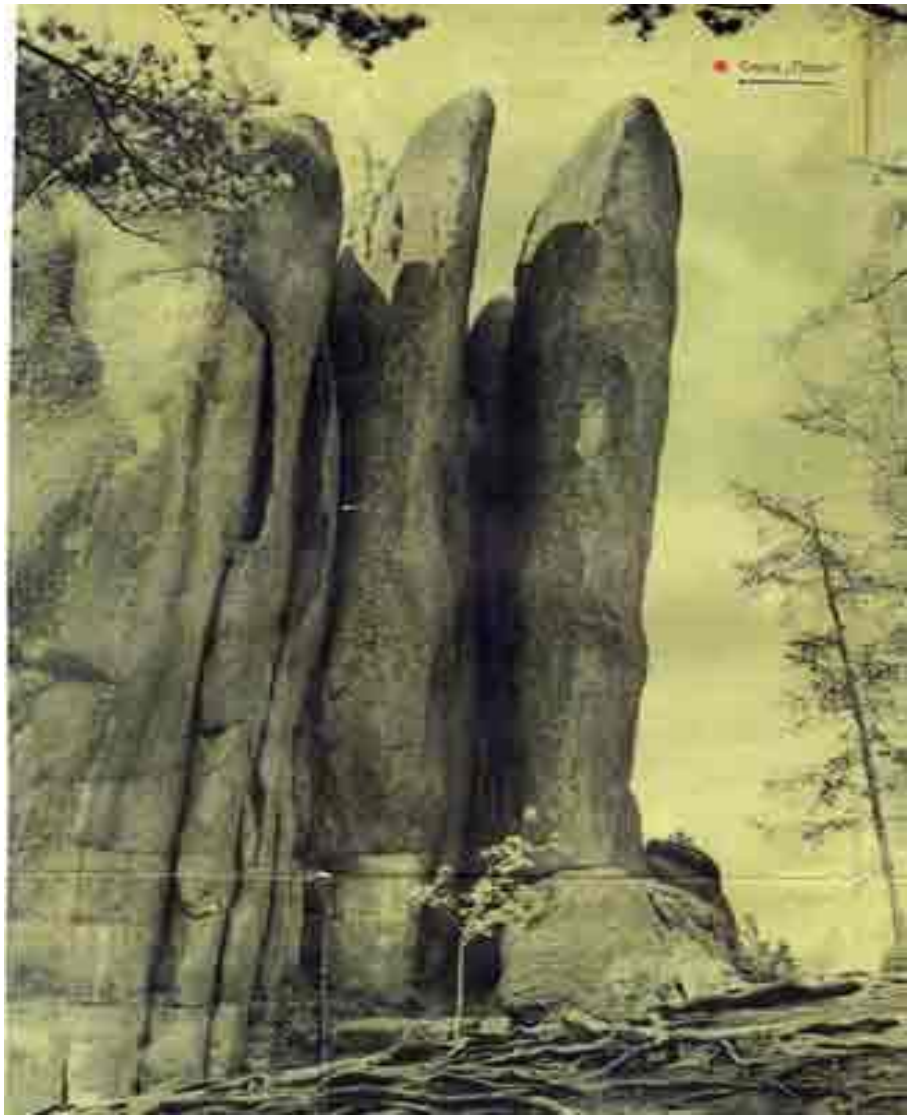

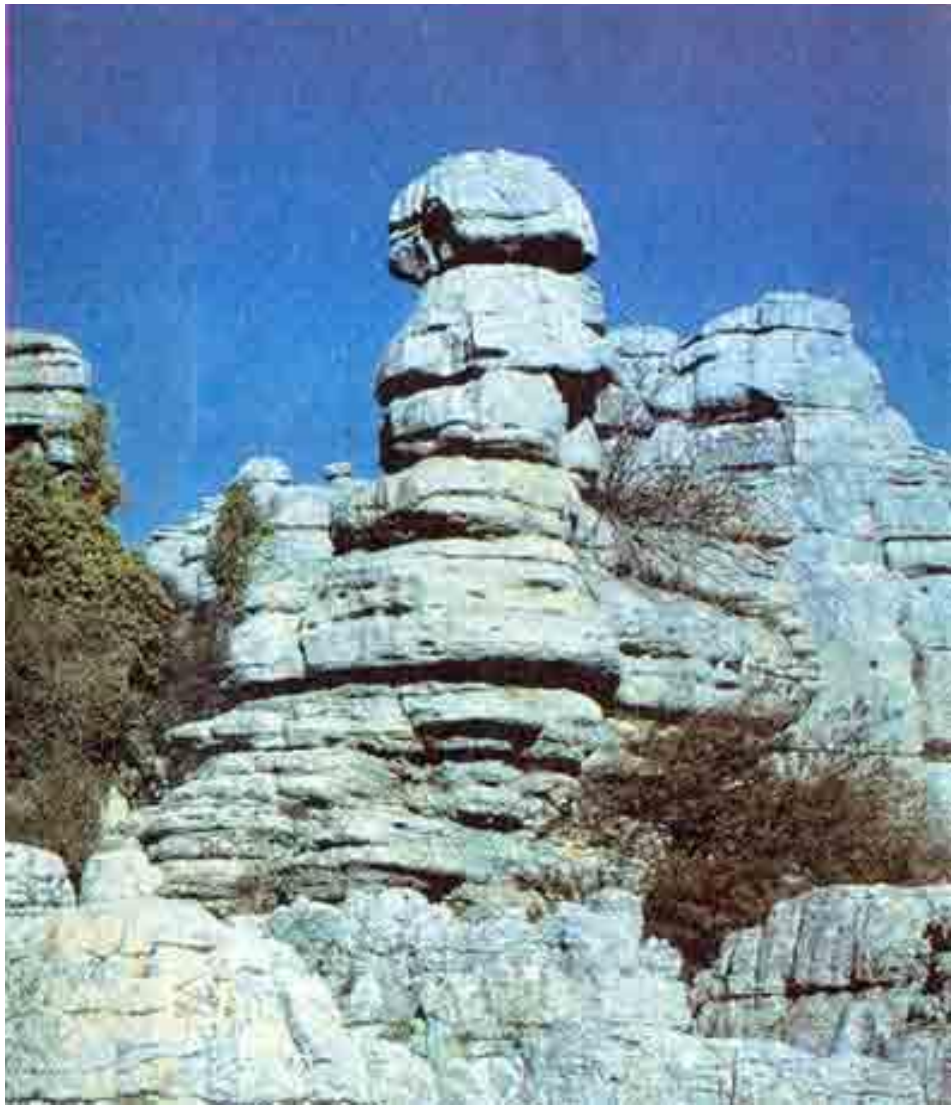

Останцы выветривания

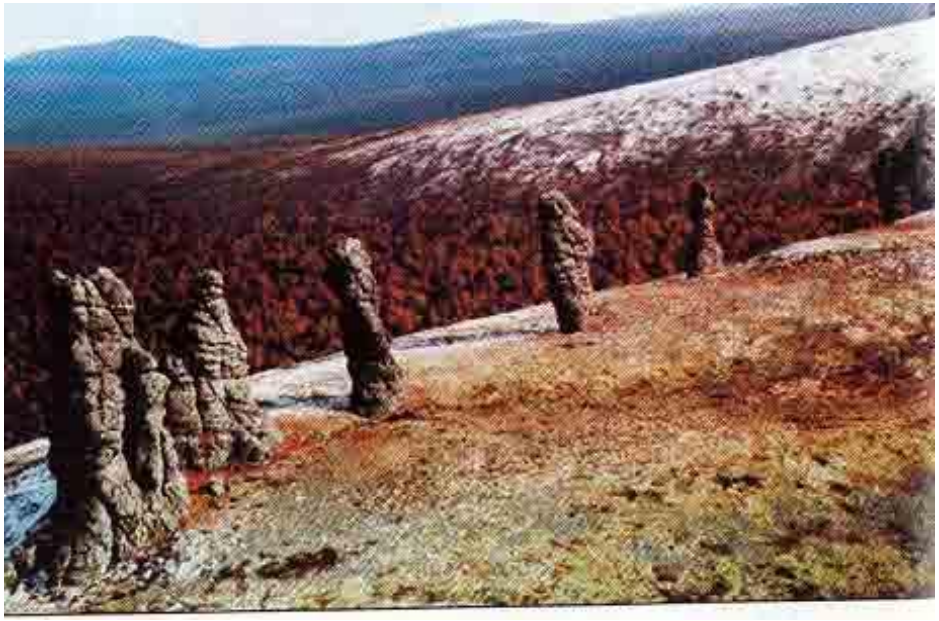

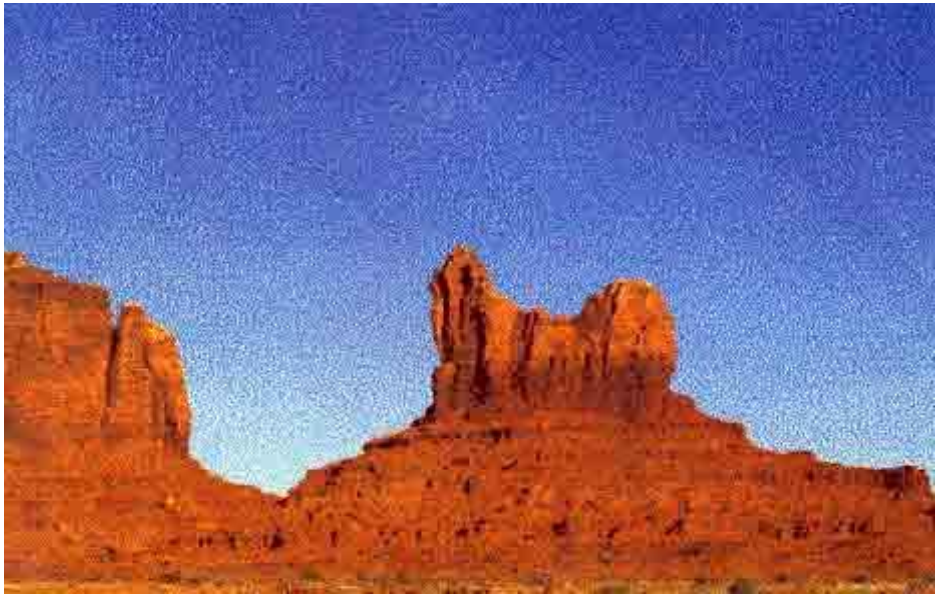

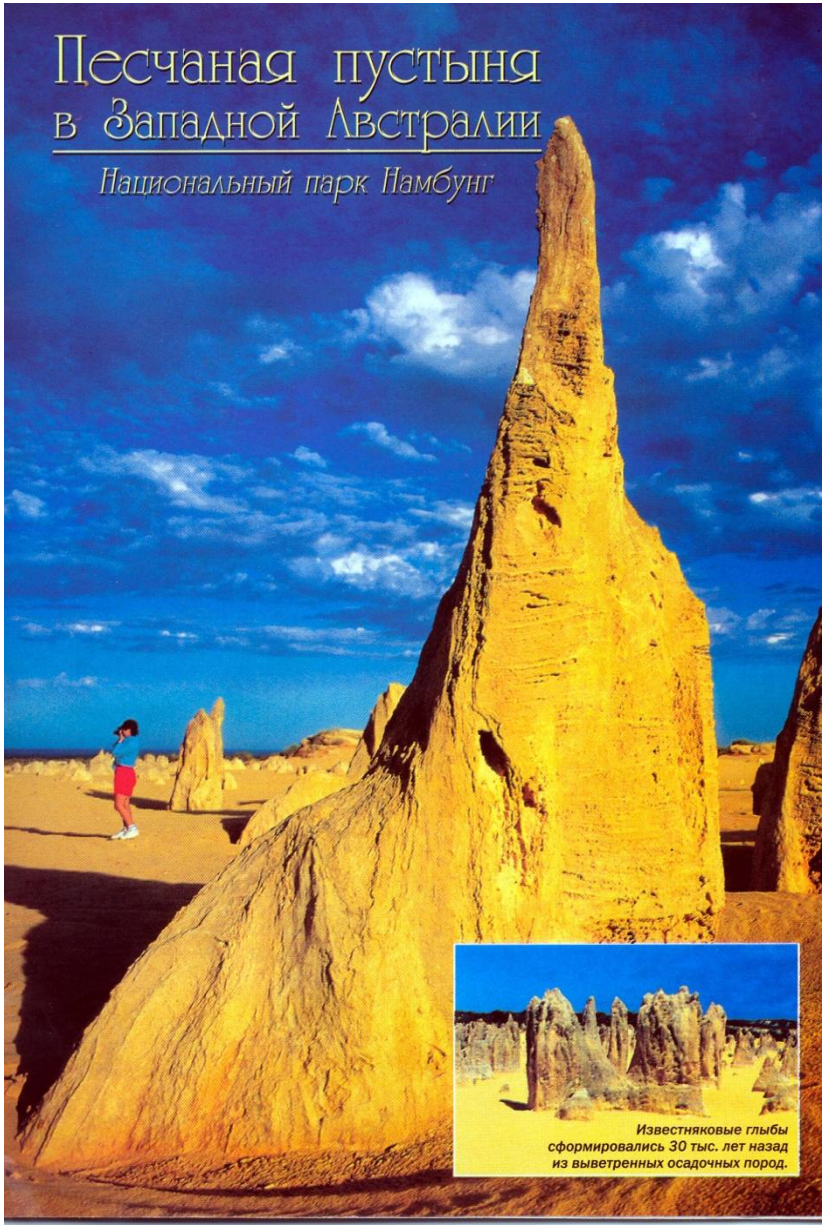

ГОРЫ различаются

по высоте :

- 1.Низкие (от 600 м до 2000 м над уровнем моря).
- 2.Средние (от 2000 м до 5000 м над уровнем моря).
- 3.Высокие (от 5000 м и выше).

РАЗЛИЧИЕ ГОР

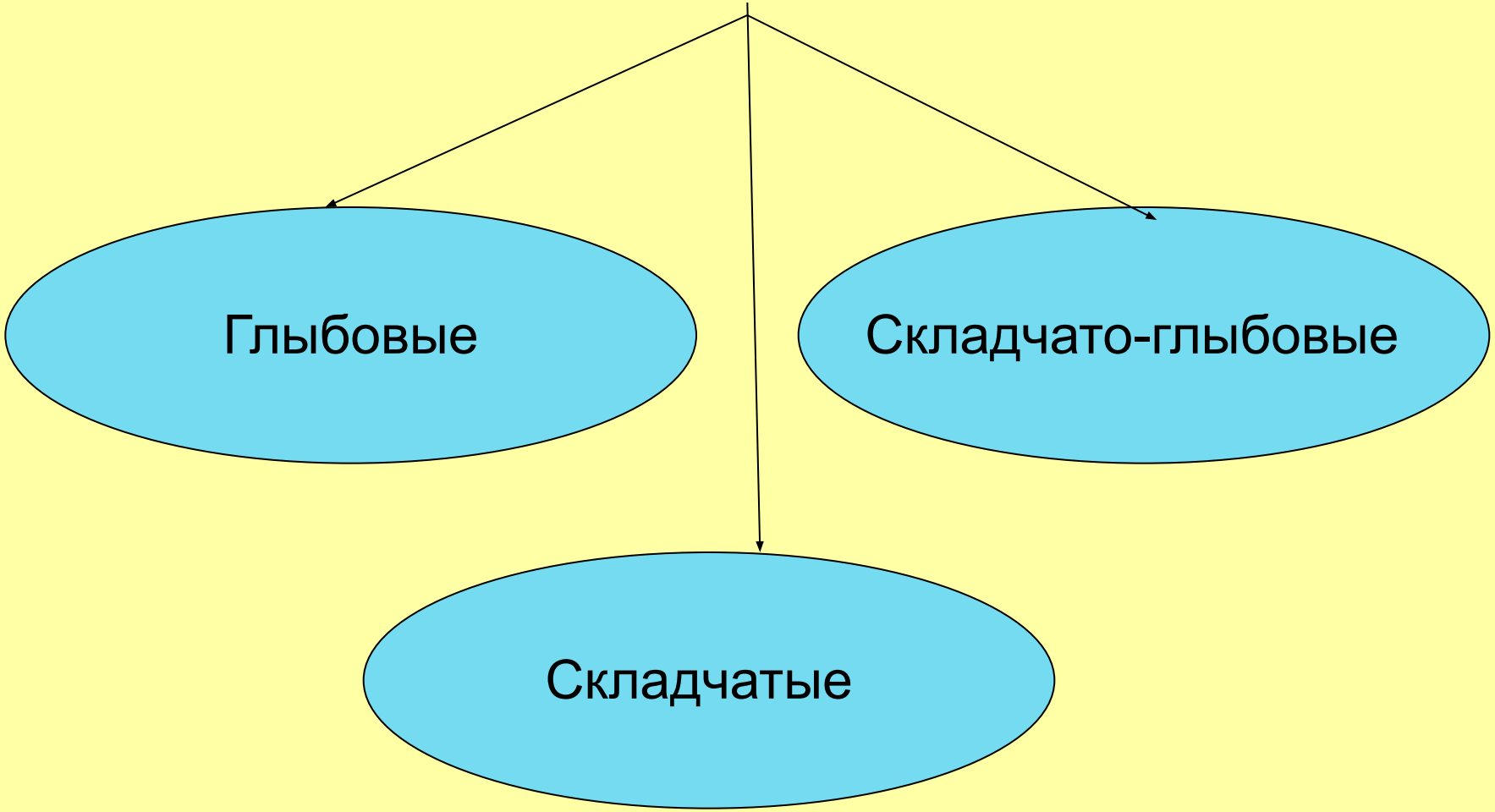

ПО СТРОЕНИЮ:

НИЗКИЕ ГОРЫ - (глыбовые)

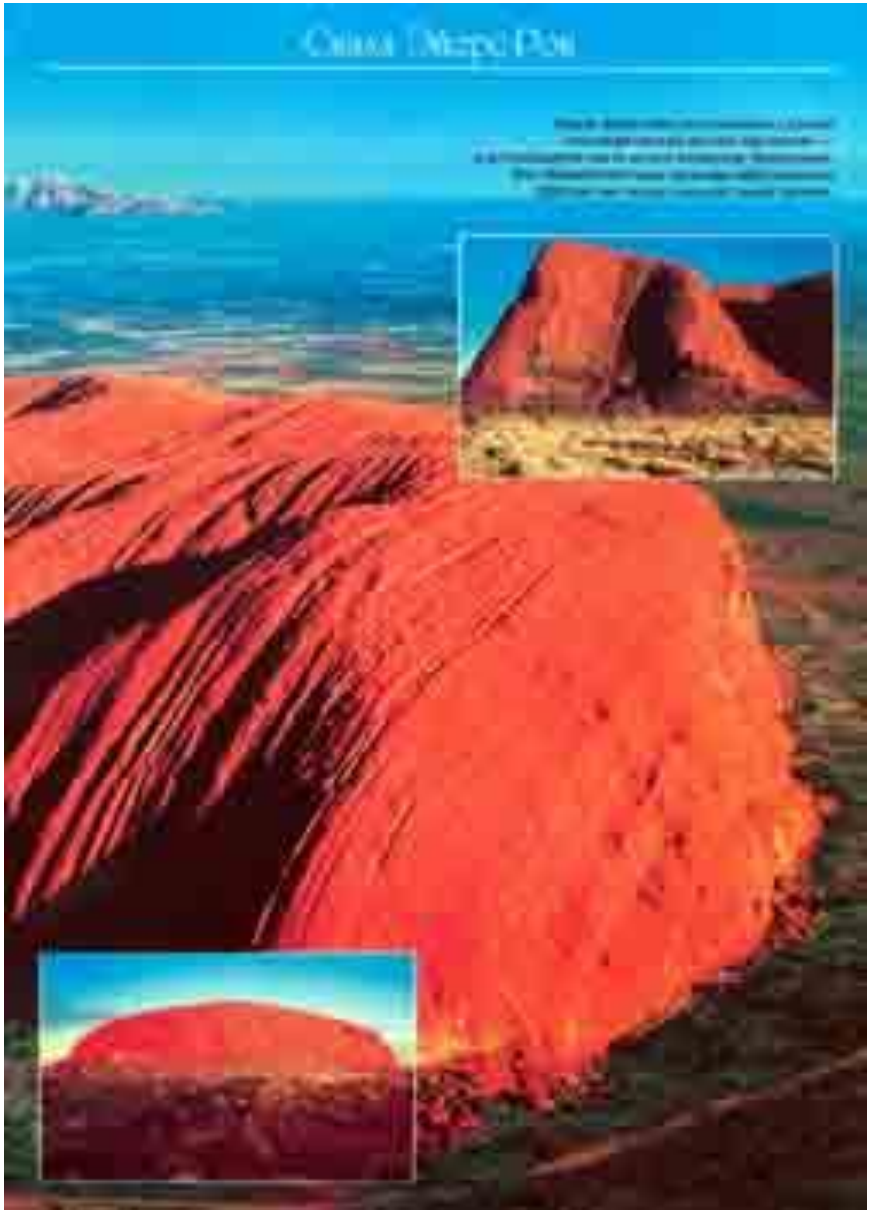

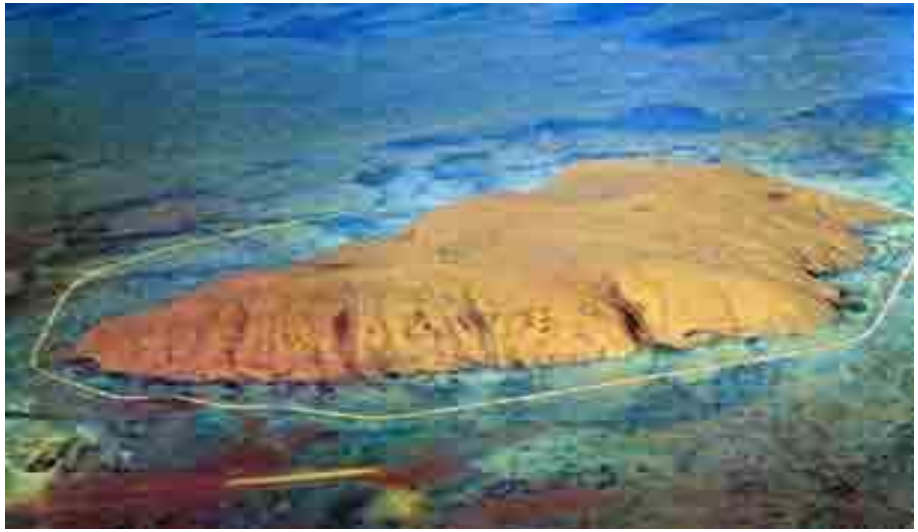

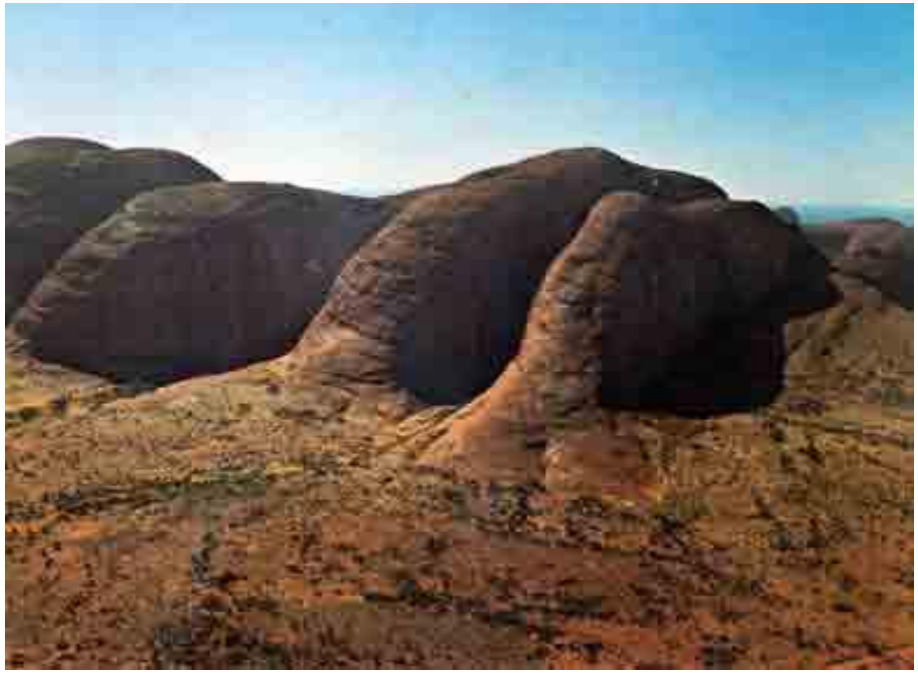

СРЕДНИЕ ГОРЫ - (складчато-глыбовые)

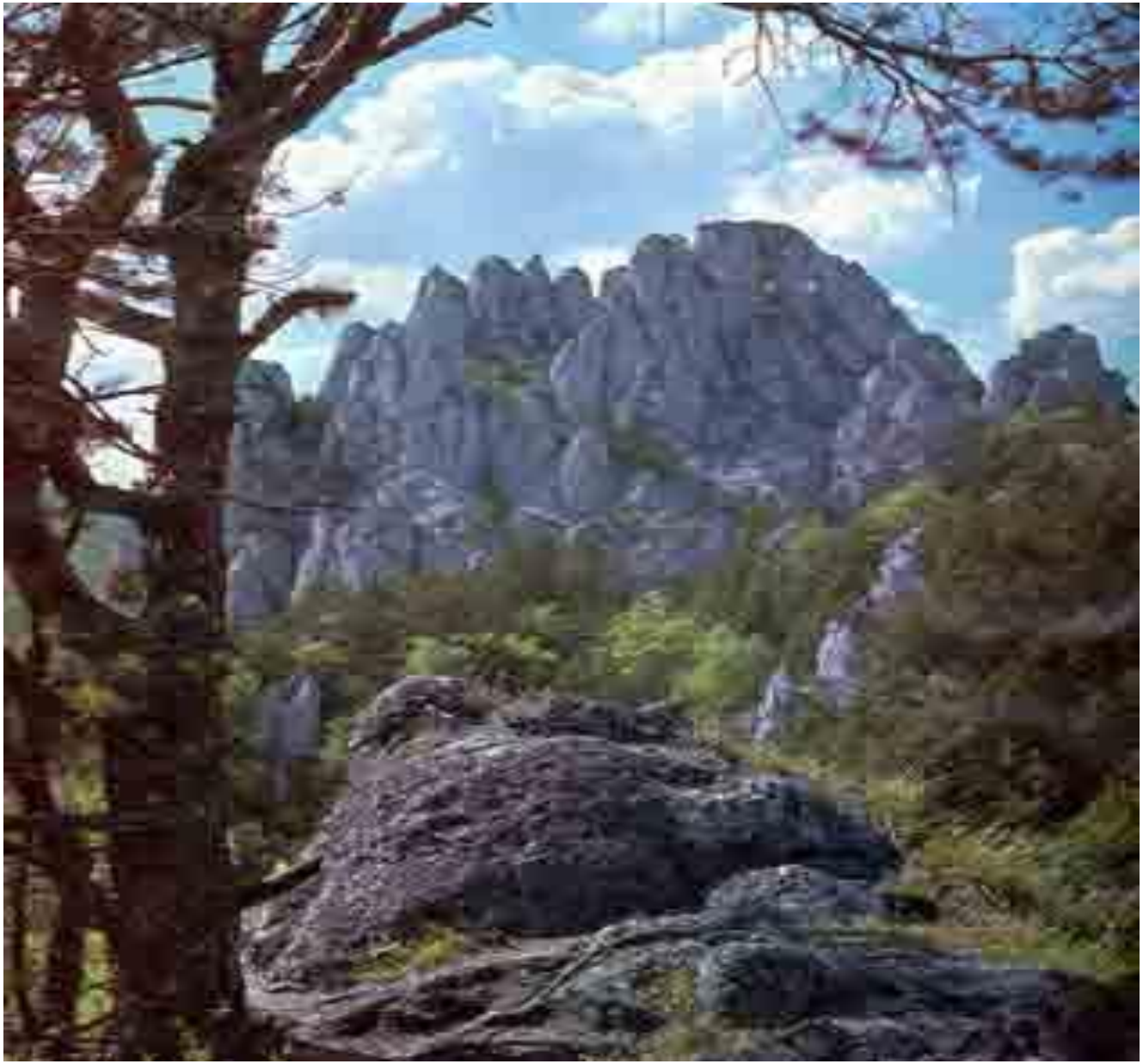

ВЫСОКИЕ ГОРЫ - (складчатые)

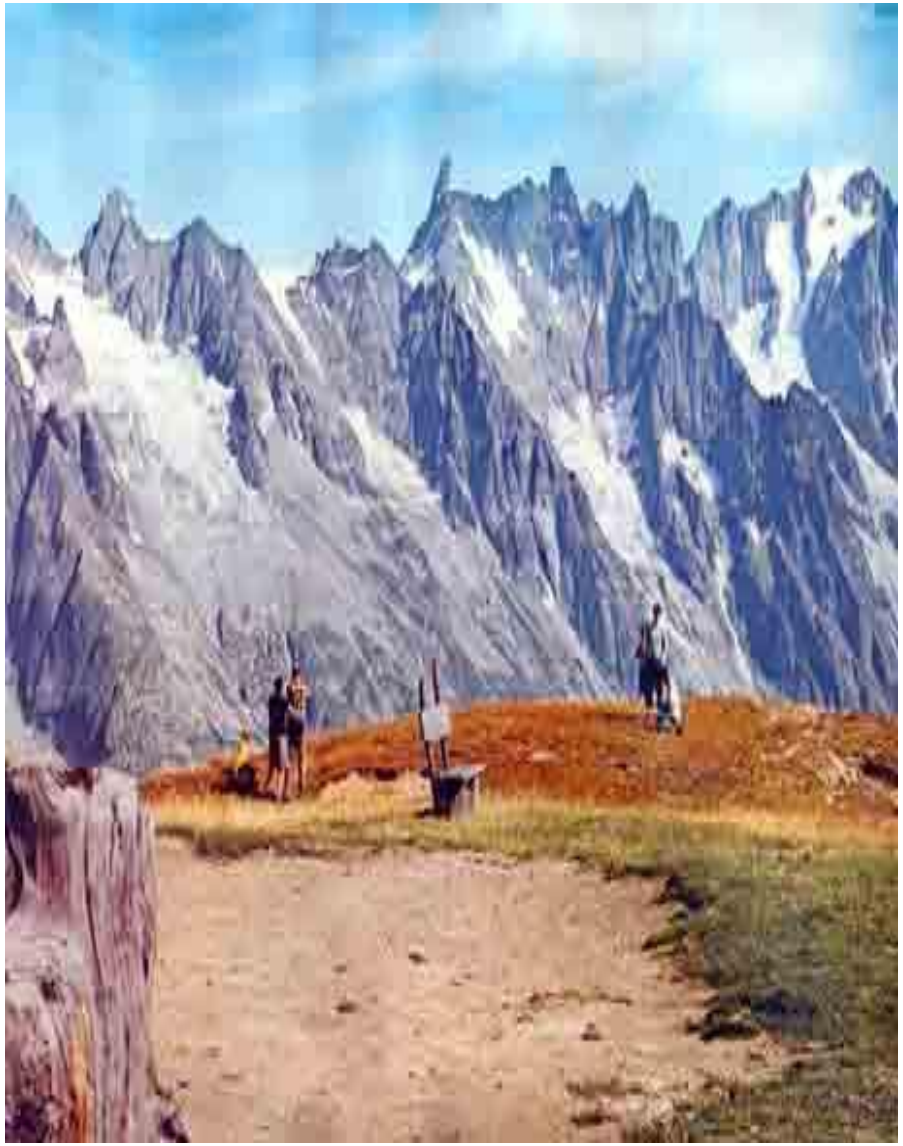

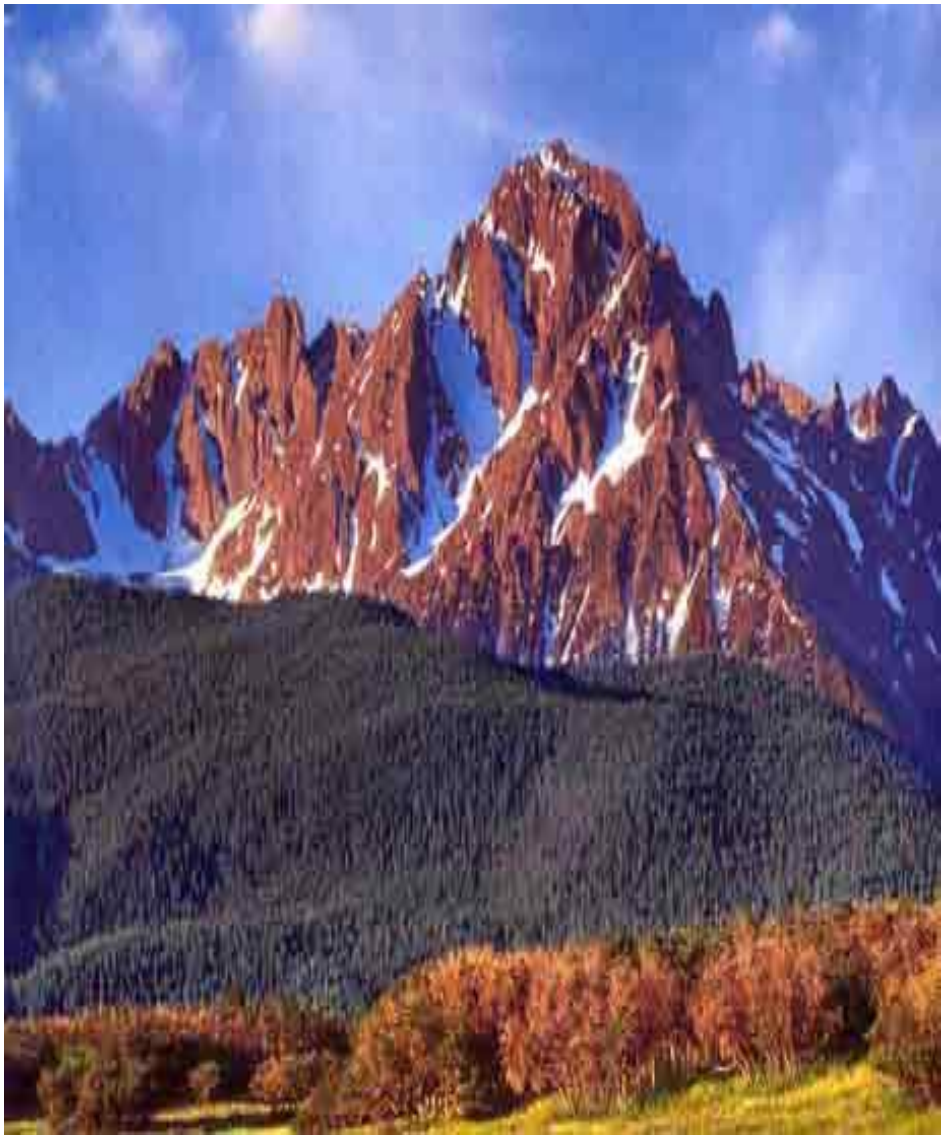

РАВНИНЫ

по характеру рельефа бывают:

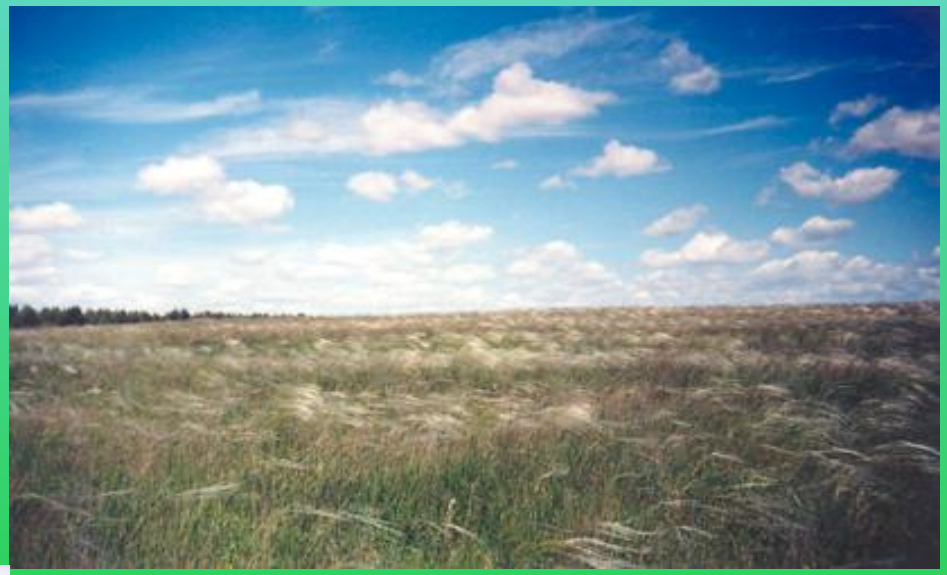

Плоские

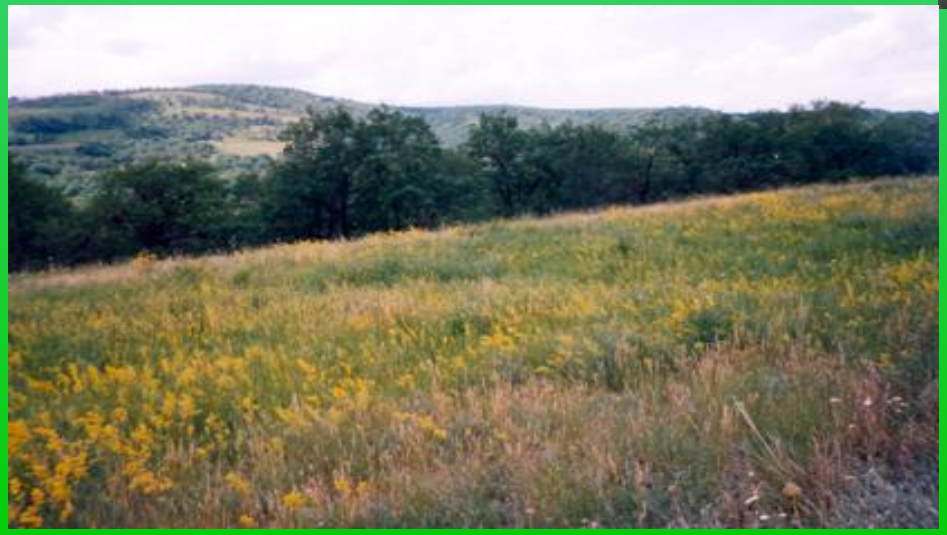

Холмистые

Равнины

Низменности

(от 0 до 200 м над уровнем моря)

Возвышенности

(от 200 до 500 м над уровнем моря)

Плоскогорья

(от 500 м и выше)

Низменности

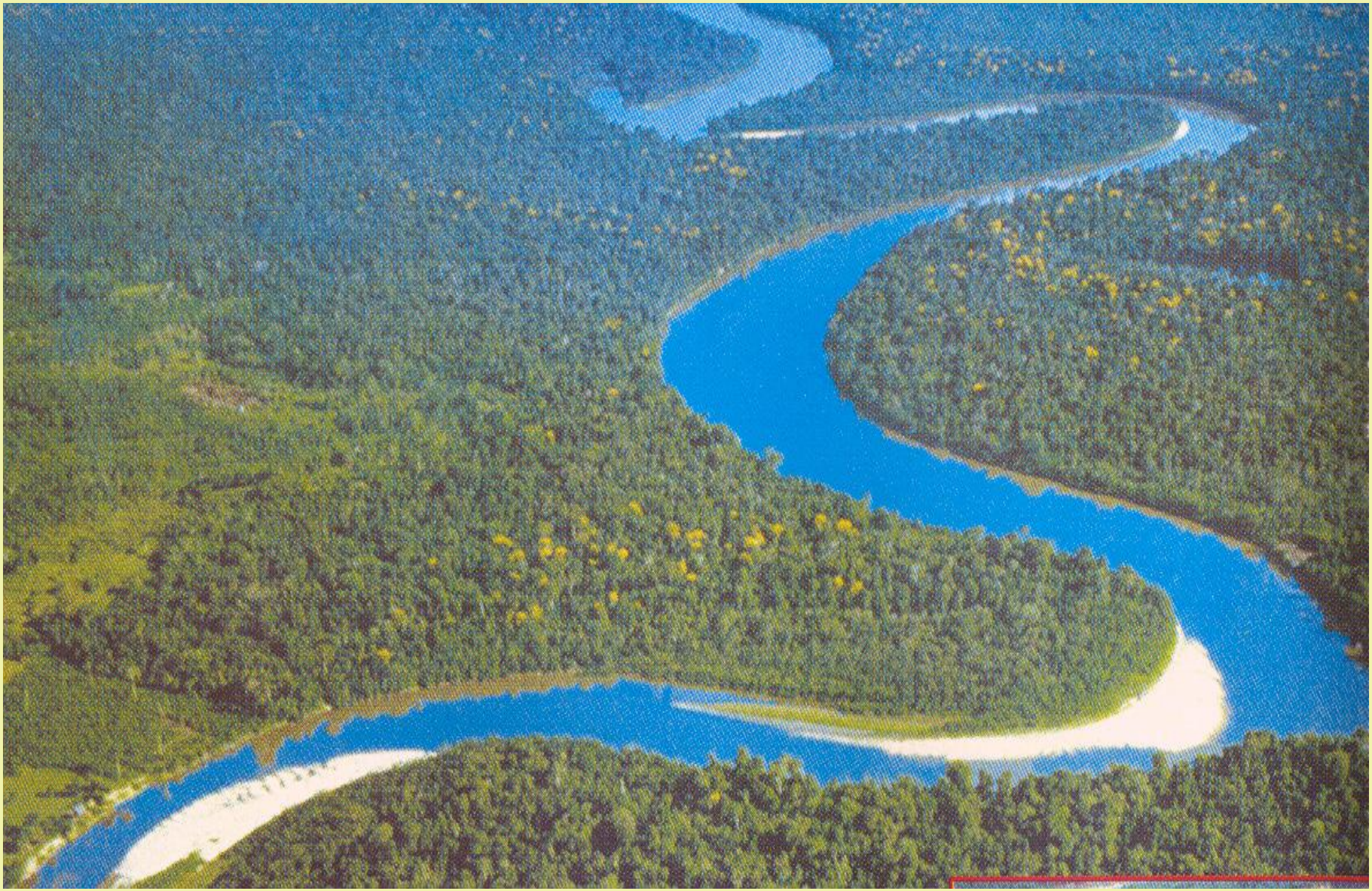

Амазонская низменность

Возвышенности

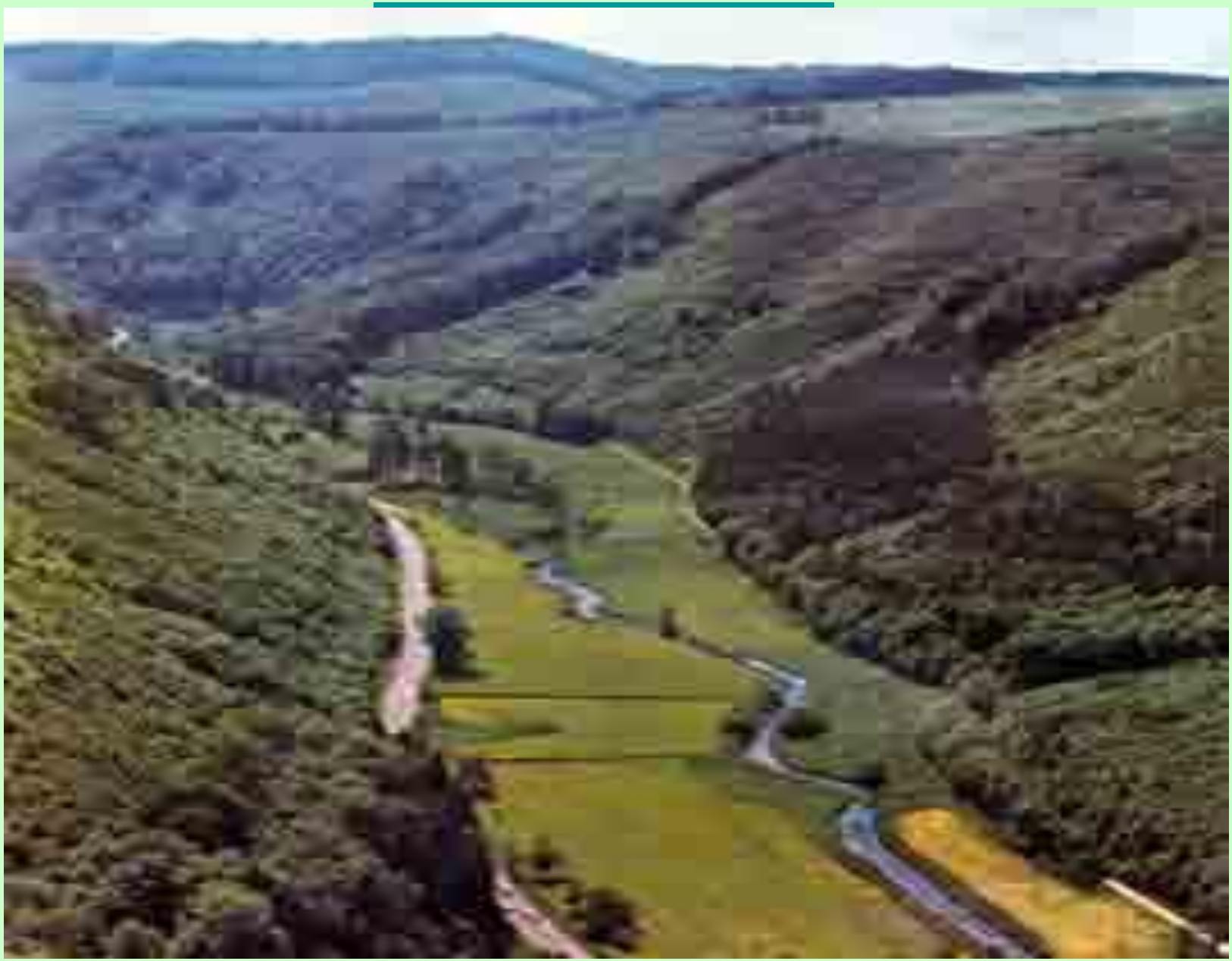

Плоскогорья

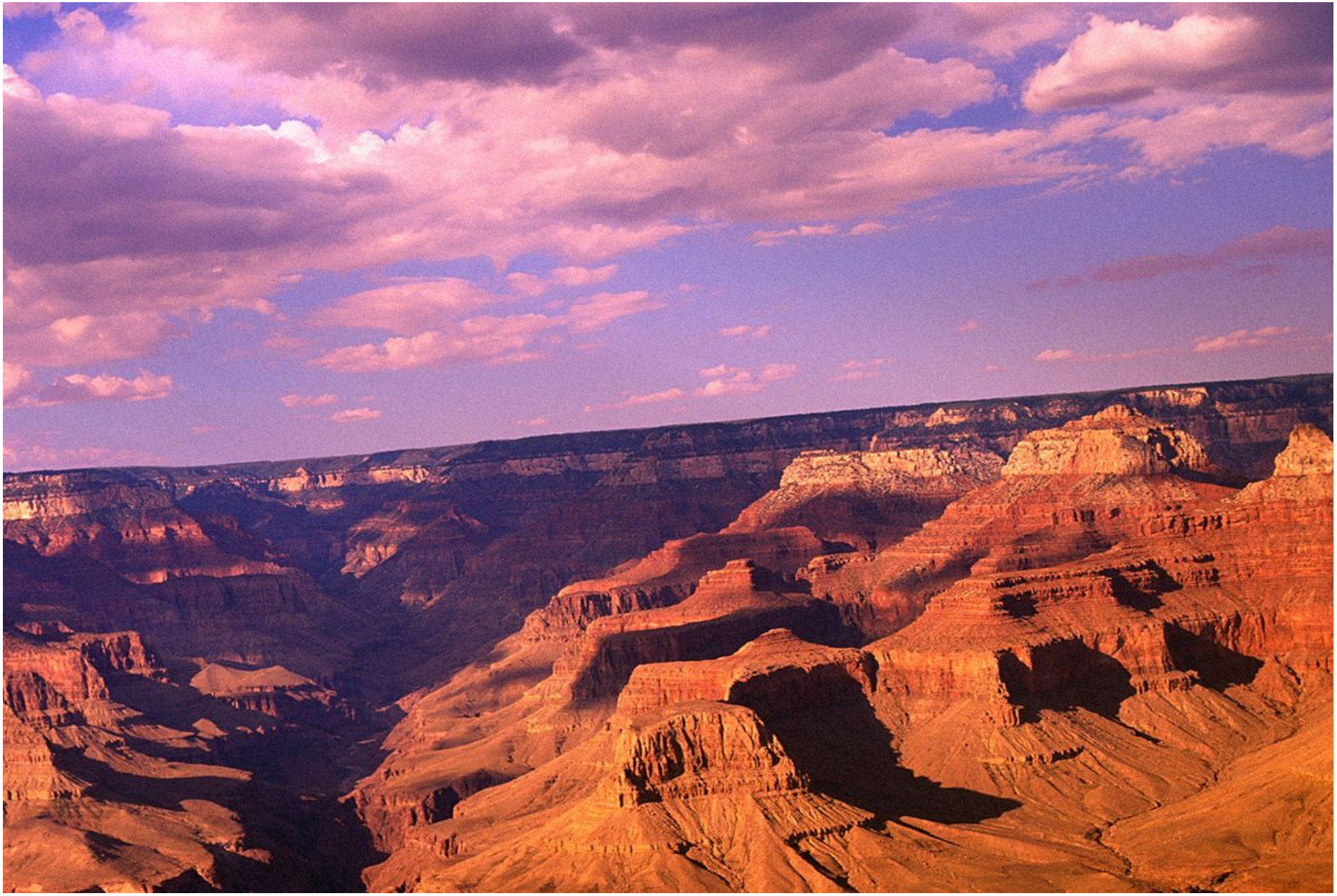

Проверь себя:

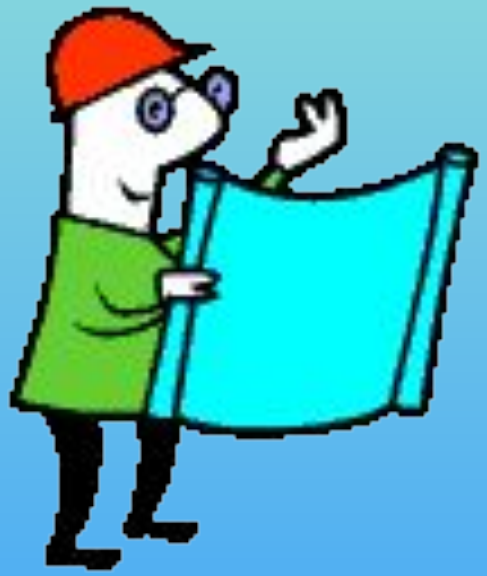

1.Самые высокие горы Земли:

а)Гималаи

б)Кавказские

в)Анды

2,Каким цветом на физической карте обозначены горы:

а)зеленым

б)синим

в)коричневым

3.Каким цветом на карте обозначены низменности

а)коричневым

б)синим

в)зеленым

Ключ к ответу :

1.а)Гималаи

2.в)коричневым

3.в)зеленым

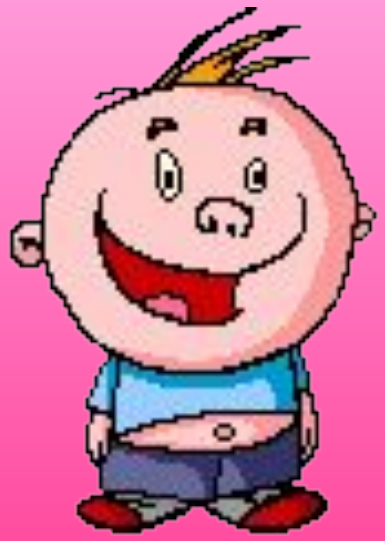

Если ты ответил также, ты

МОЛОДЕЦ !!!

Работу выполнила :

Козлова

Лариса

Владимировна

Учитель географии
МОУ СОШ №26
г..Энгельса
Саратовской
области

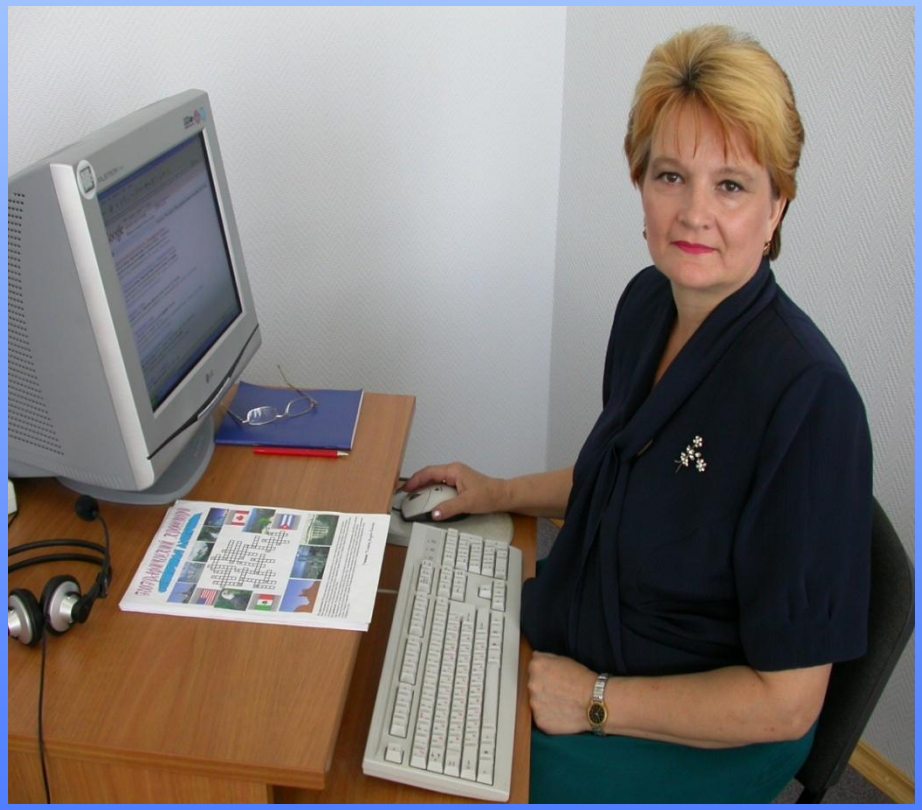