Геометрические тела и плоские фигуры

Автор: учитель математики Черепанова Галина Федоровна

Урок математики в 6-9 классе СКК 8 вида

МОУ Курашимская СОШ

Алгоритм работы

1. Задание 1. Кроссворд (думай, отгадывай, составляй). Слайд 3-11
2. Задание 2. Начерти в тетради. Слайд 13
3. Задание 3. Найди лишний геометрический термин. Слайд 14
4. Задание 4. Определи названия геометрических тел и их элементов. Слайд 15
5. Задание 5. Найди лишнюю фигуру в каждом ряду. Слайд 16
6. Задание 6.Рассмотри фигуры и напиши их названия в тетради. Слайд 17
7. Задание 7. Заполни таблицу. Слайд 18

Задание 1

Кроссворд. Дай названия фигурам.

Обрати внимание на выделенные буквы.

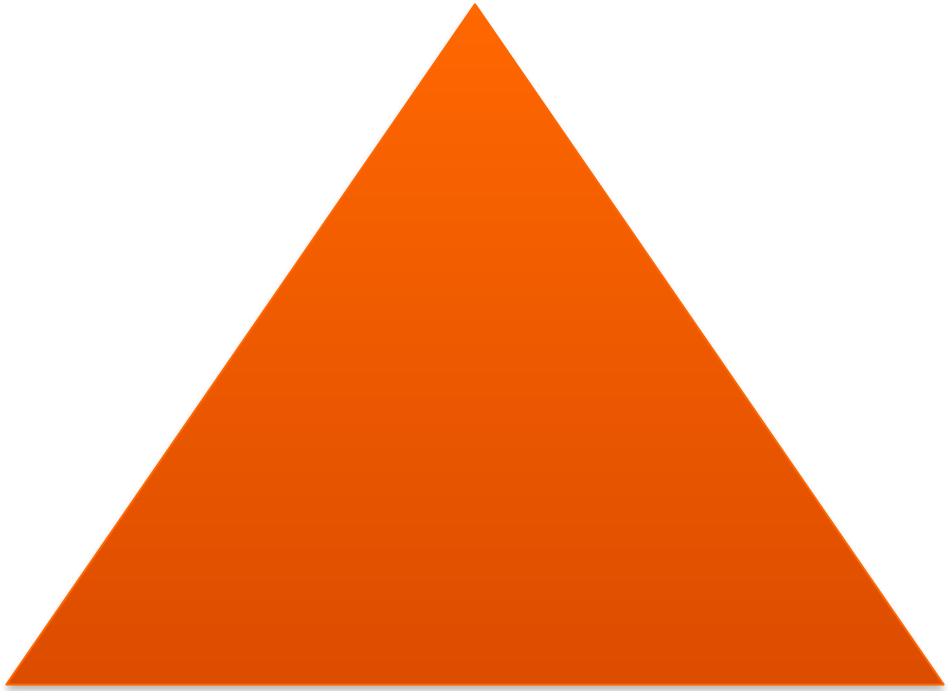

треугольник

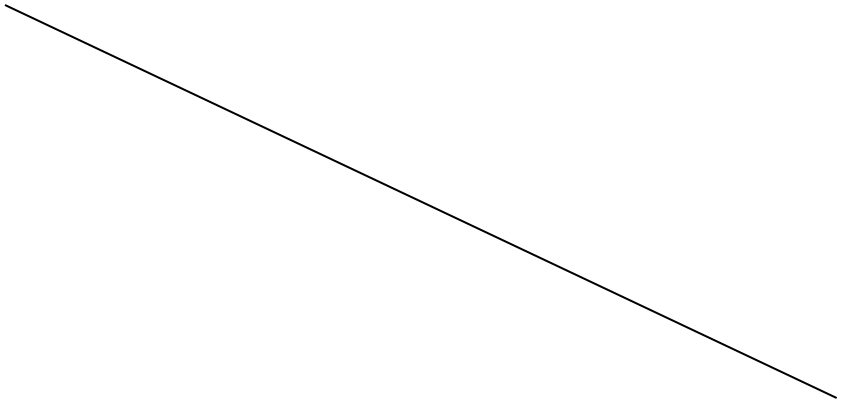

Ограниченная с двух сторон

Отрезок

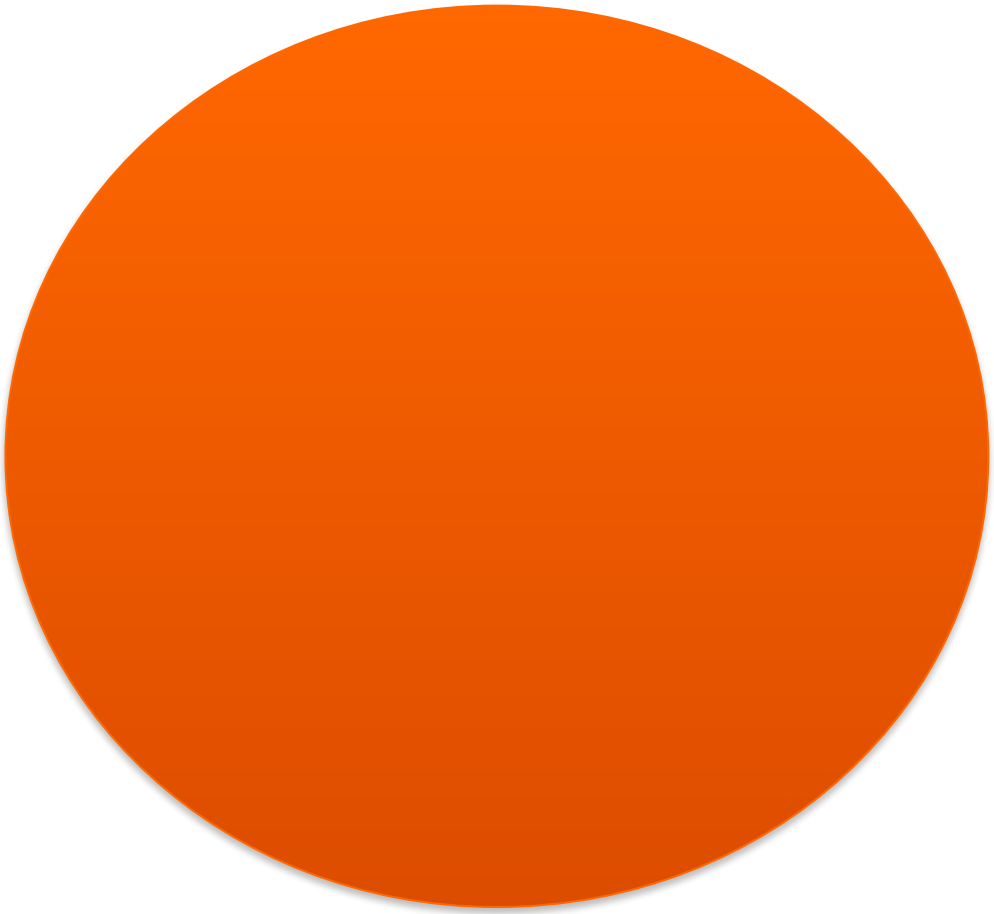

Окружность

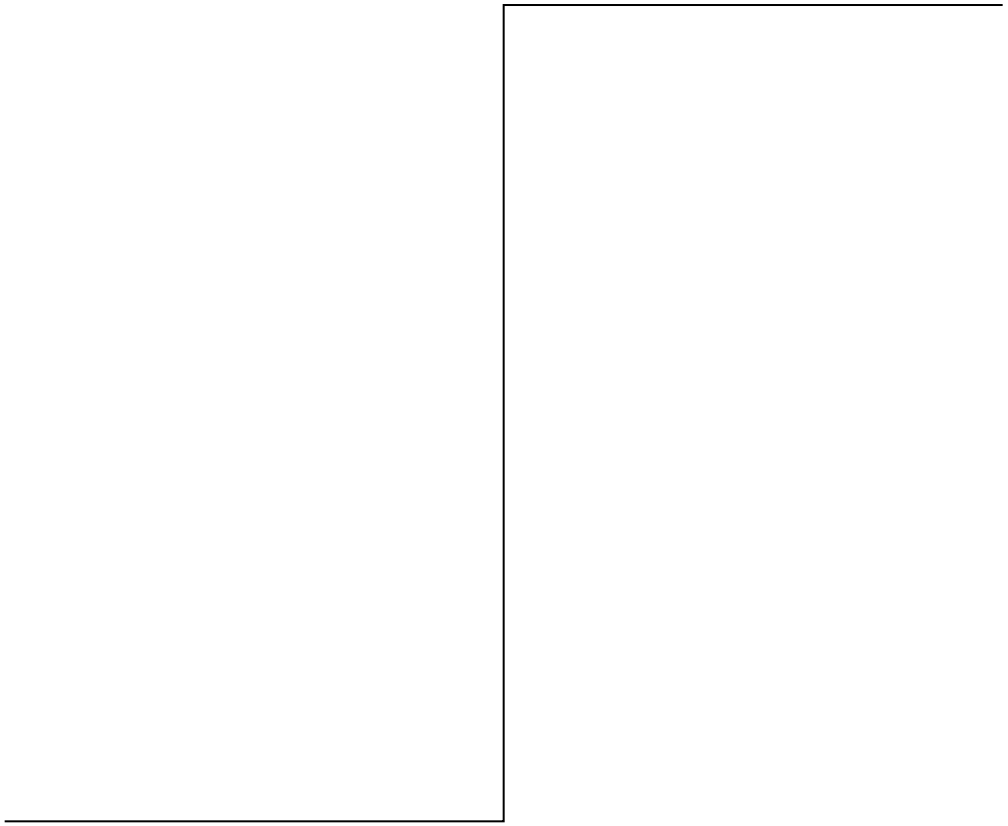

Ломаная линия

инструмент, с помощью которого мы строим различные геометртческие фигуры

линейка

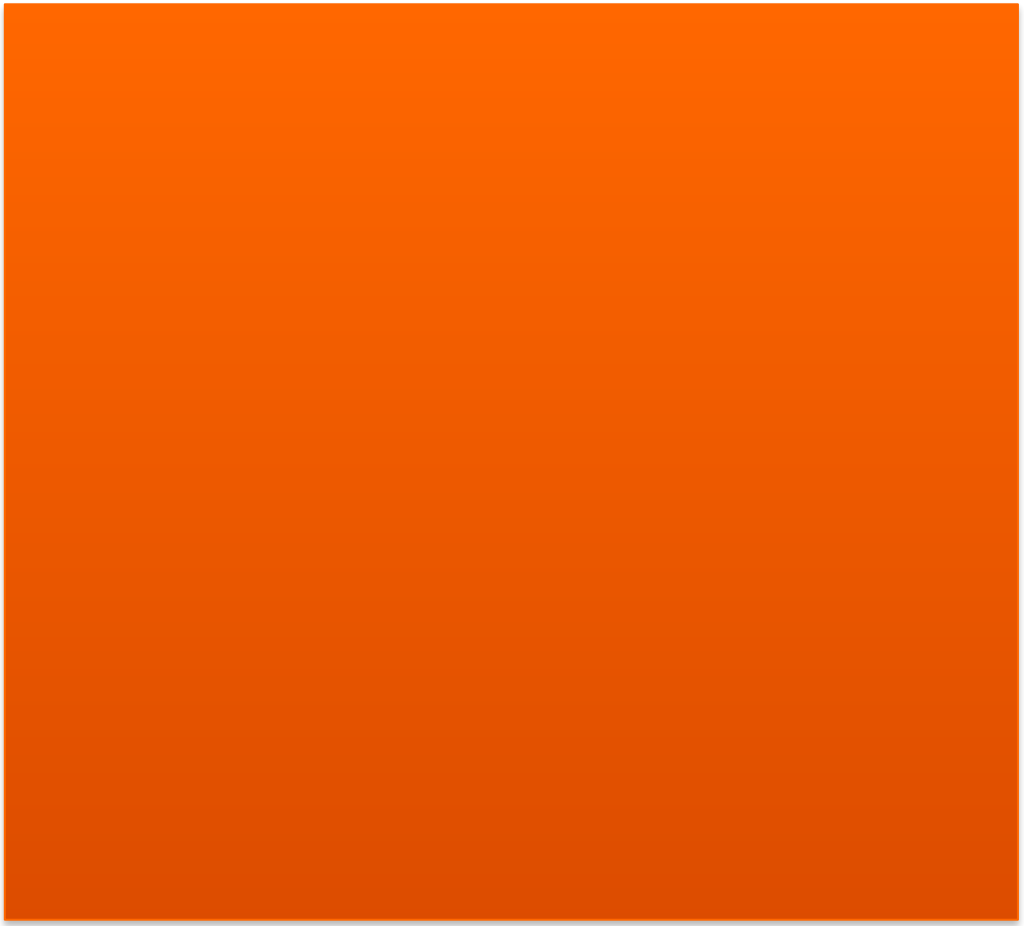

Квадрат

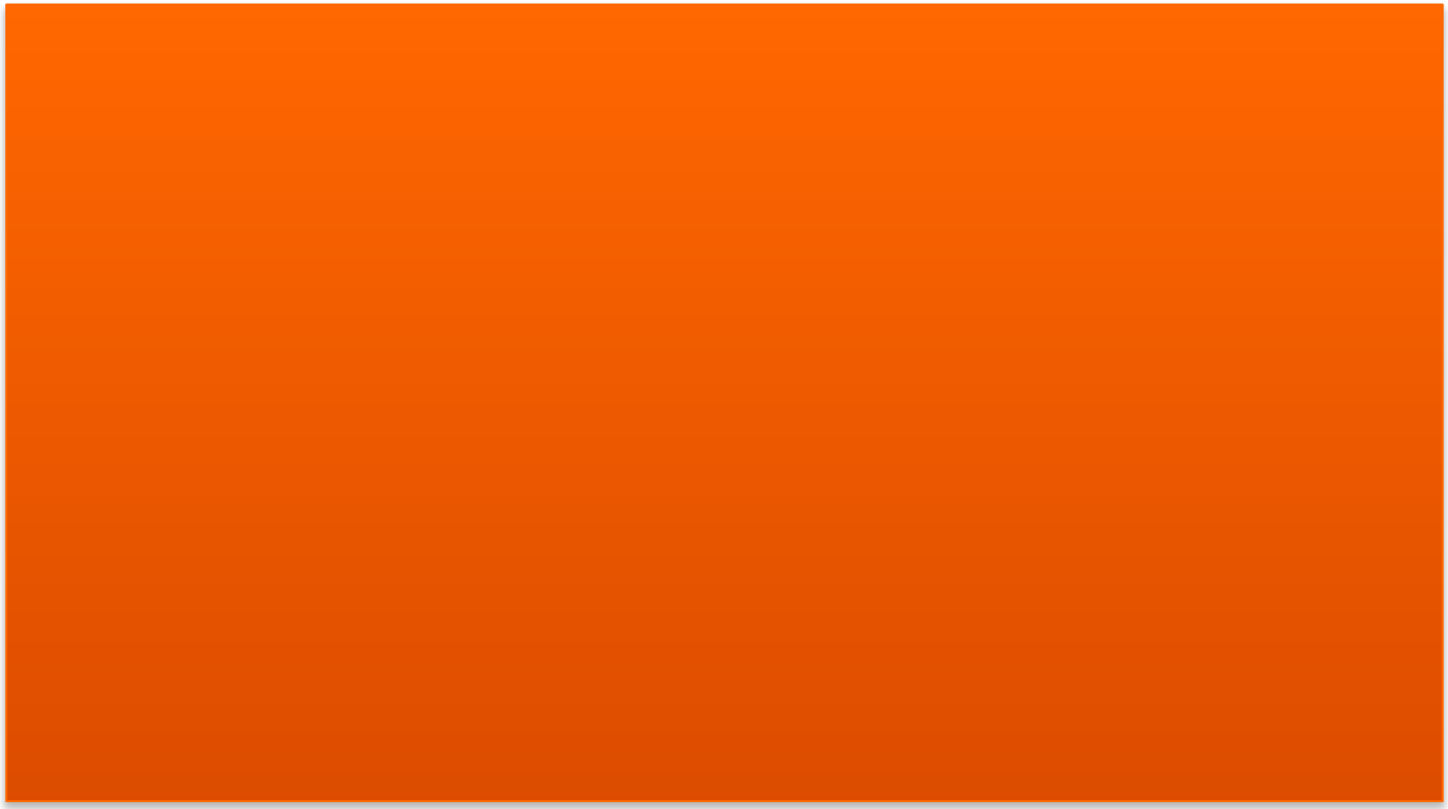

прямоугольник

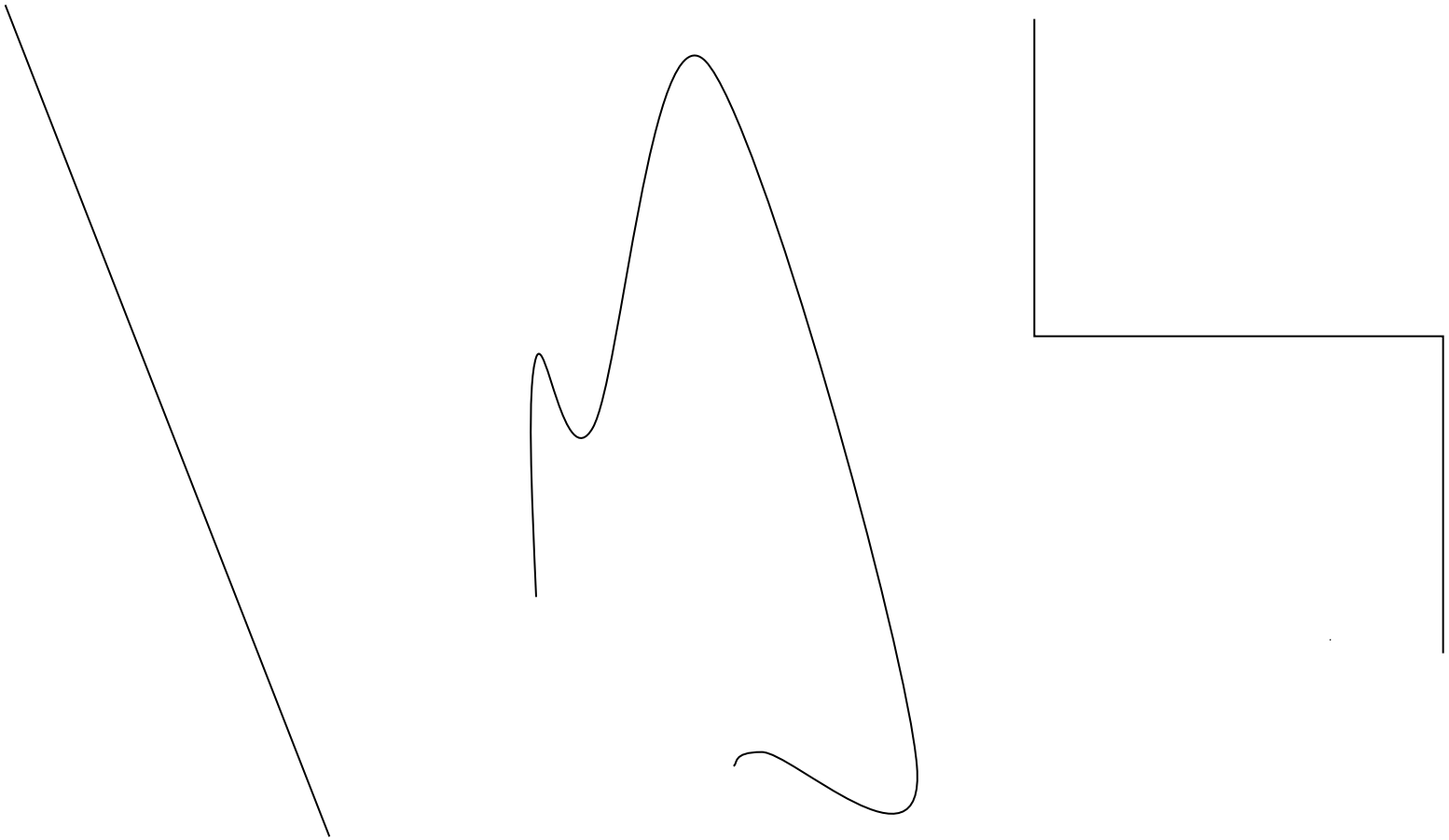

Это линии

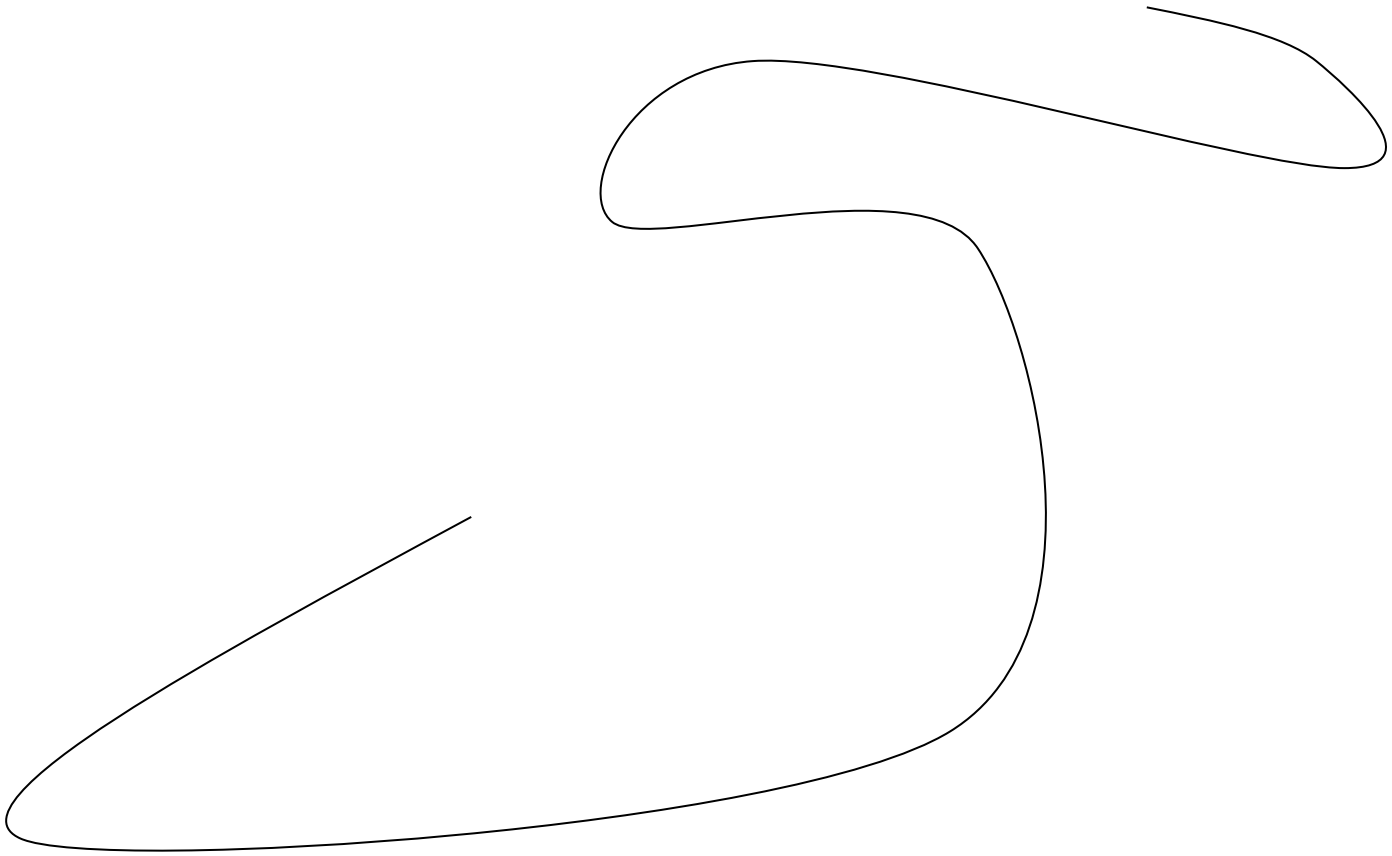

Кривая линия

ГЕОМЕТРИЯ

2. **Задание 2** Начертить фигуры, у которых:

- 4 стороны, 4 угла, все стороны равны

- 4 стороны, 4 угла, все углы прямые

- границу круга

- закрасить внутреннюю часть фигур

3. **Задание 3** Какой термин здесь лишний и почему ?

треугольник

линия

куб

отрезок

круг

квадрат

радиус

4. Задание 4 Определи названия тел и их элементов.

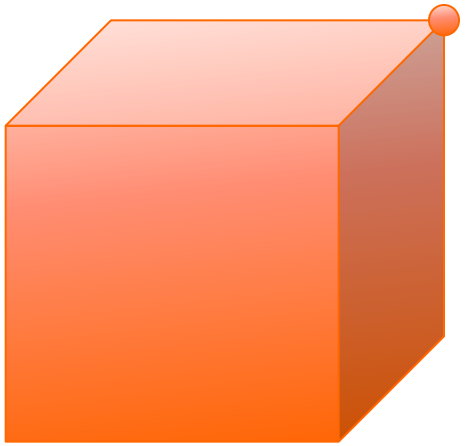

Куб

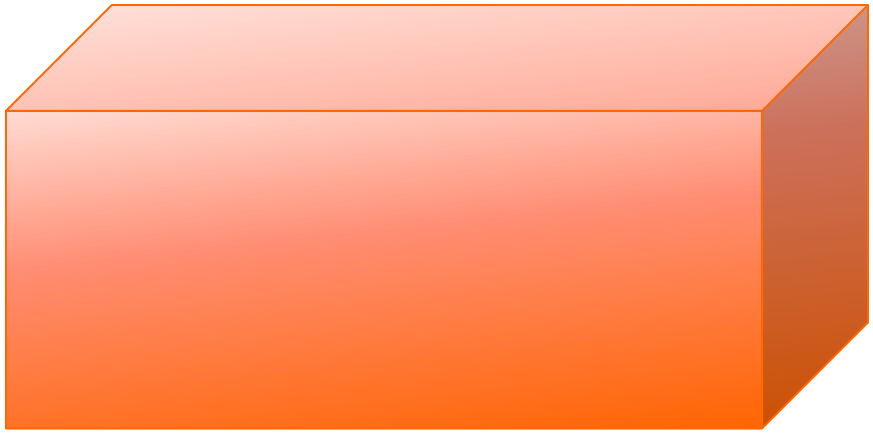

Параллелепипед

Грань - 6

Ребро - 12

Вершина - 8

Задание 5

Найди лишнюю фигуру в каждом ряду.

1

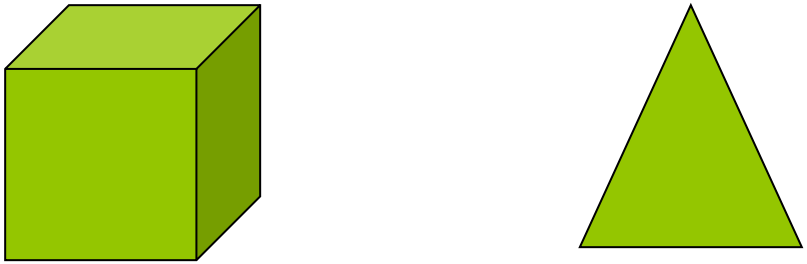

2

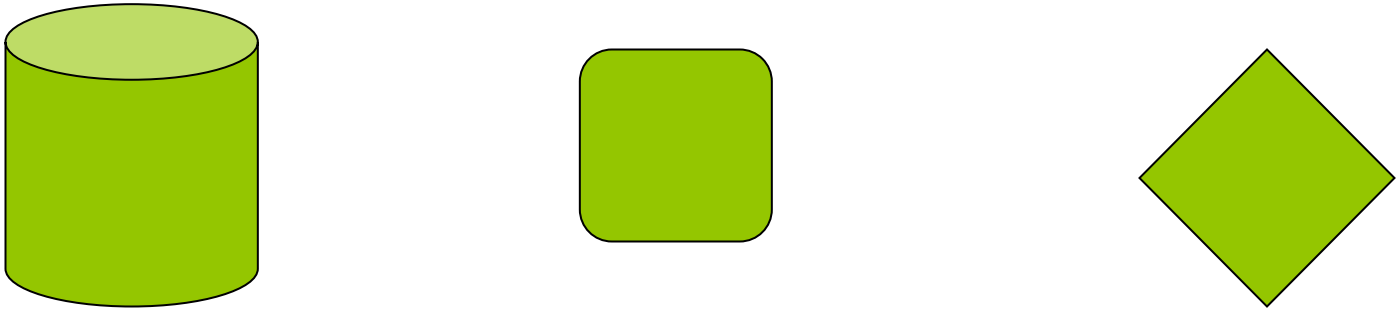

3

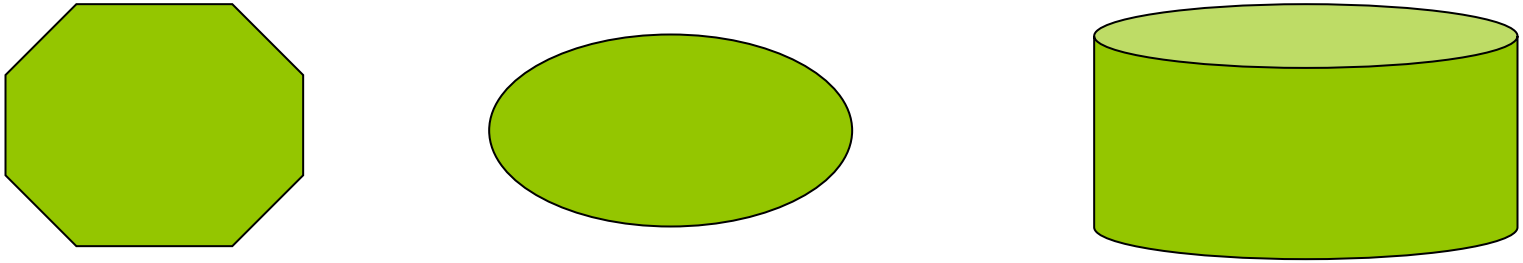

Задание 6

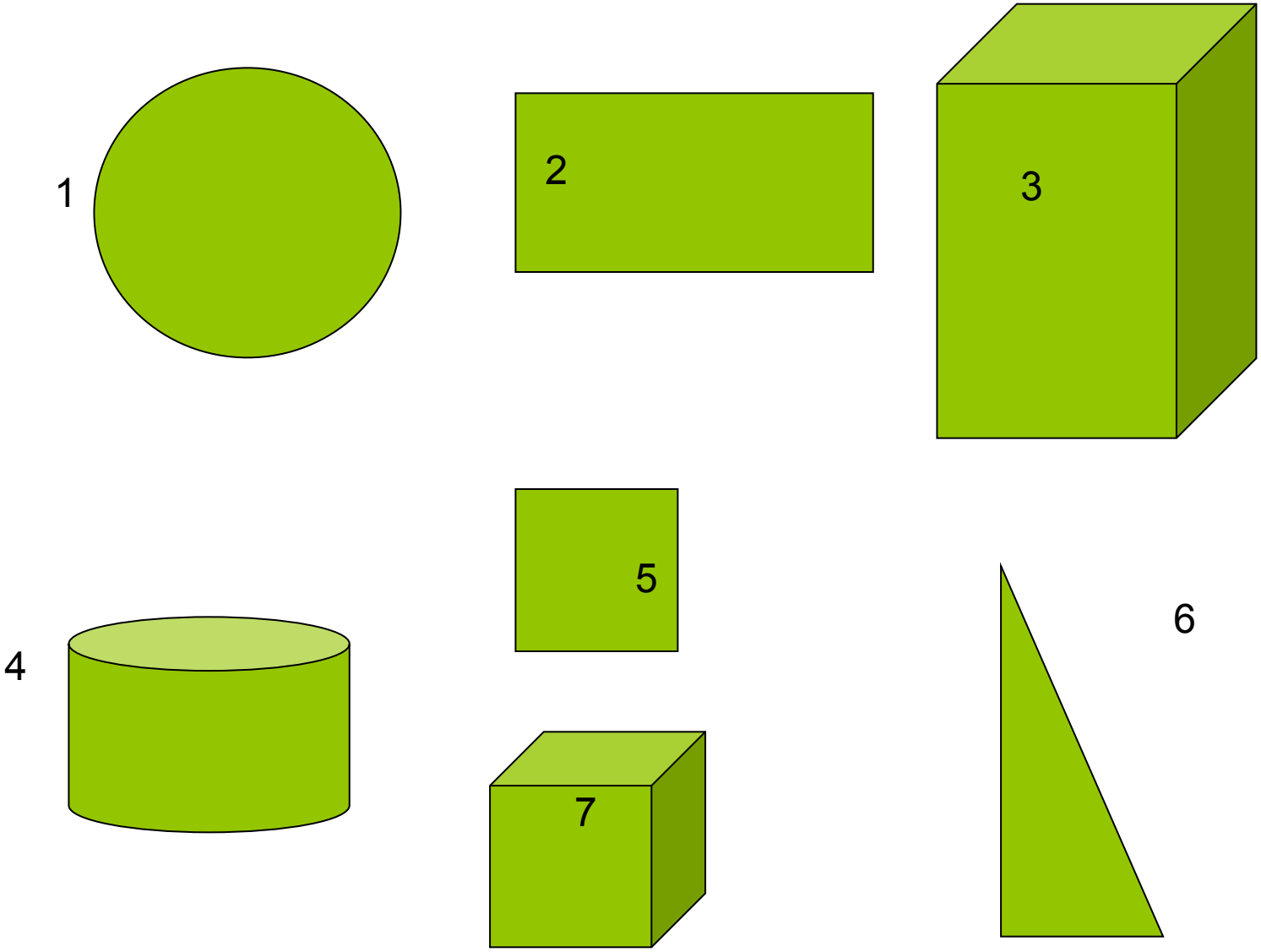

Рассмотри и напиши в тетради названия фигур.

Задание 7

Заполни таблицу, используя названия геометрических фигур.

Геометрические тела	Плоские геометрические фигуры

Используй термины:

квадрат, шар, куб, прямоугольник, круг,
параллелепипед, треугольник, цилиндр.

Домашнее задание:

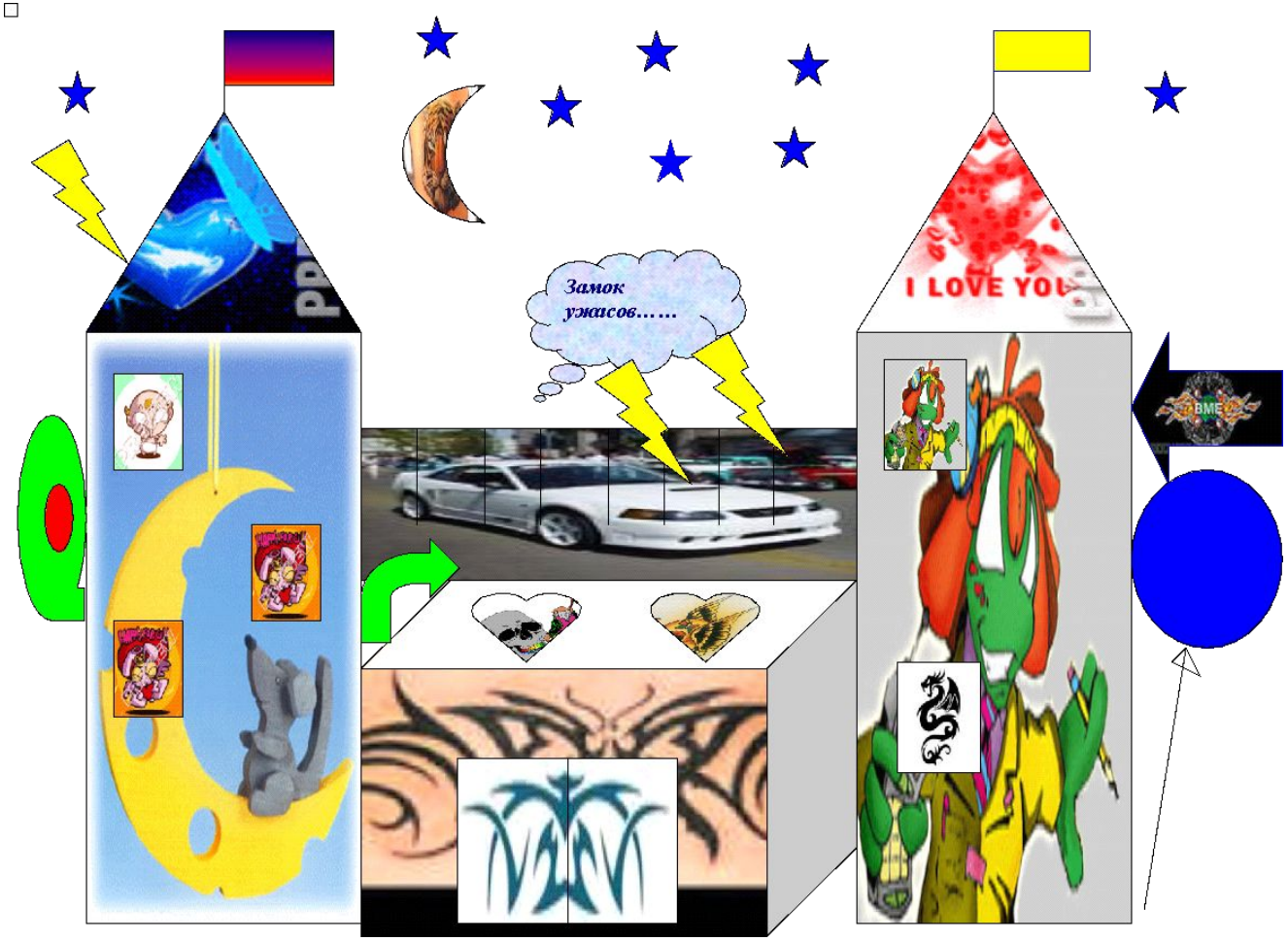

С помощью различных геометрических фигур и тел создать город будущего

Выполнял ученик 8 СК класса Черных Артем