# Итоговый тест по математике для 1 класса

Автор: Васина Елена
Ученица 10 «а» класса
МБОУ Газопроводской СШ
с.Починки Нижегородской обл.

Укажите число, в котором 1 десяток и 6 единиц

61

16

6

10

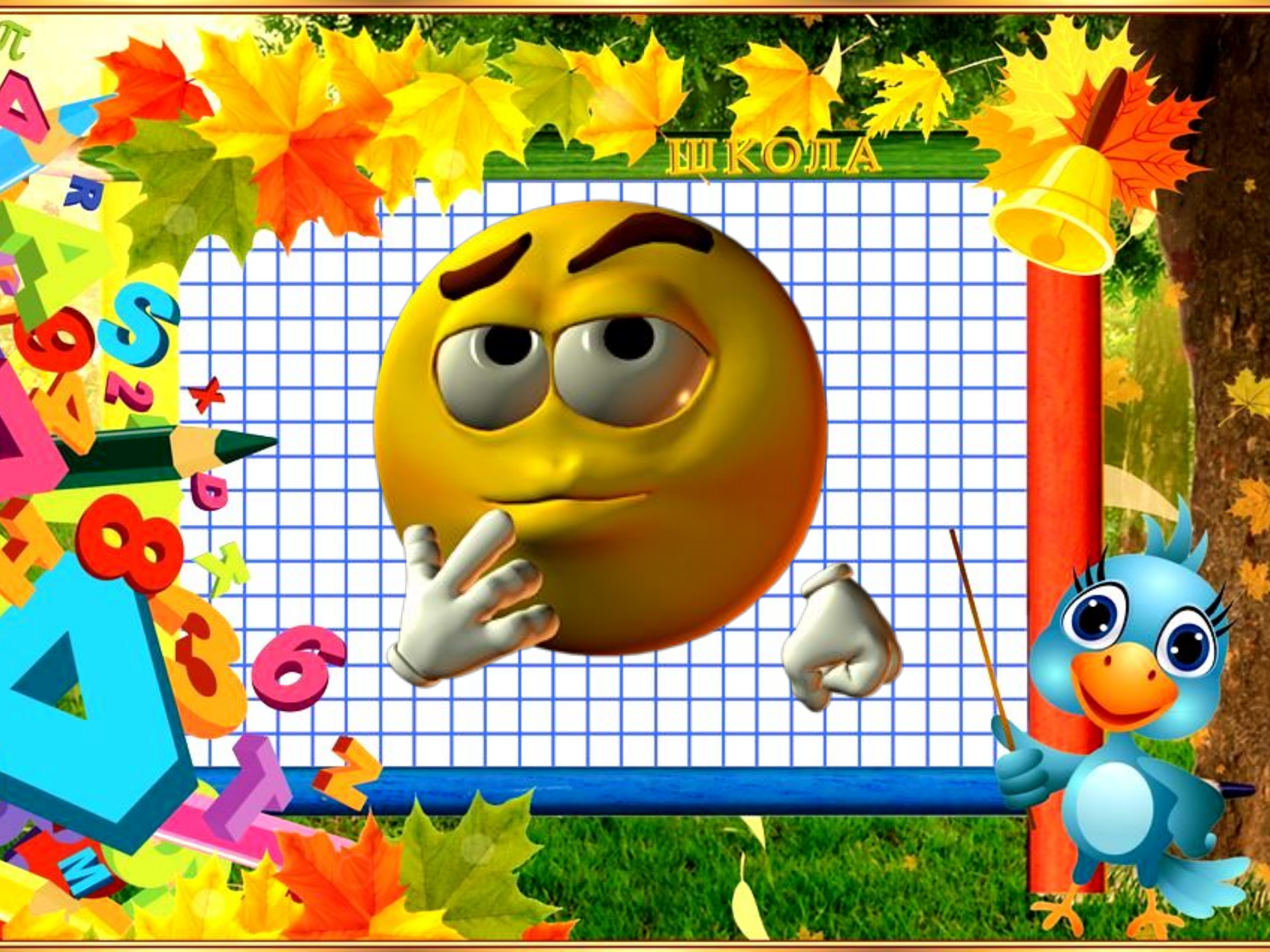
ШКОЛА

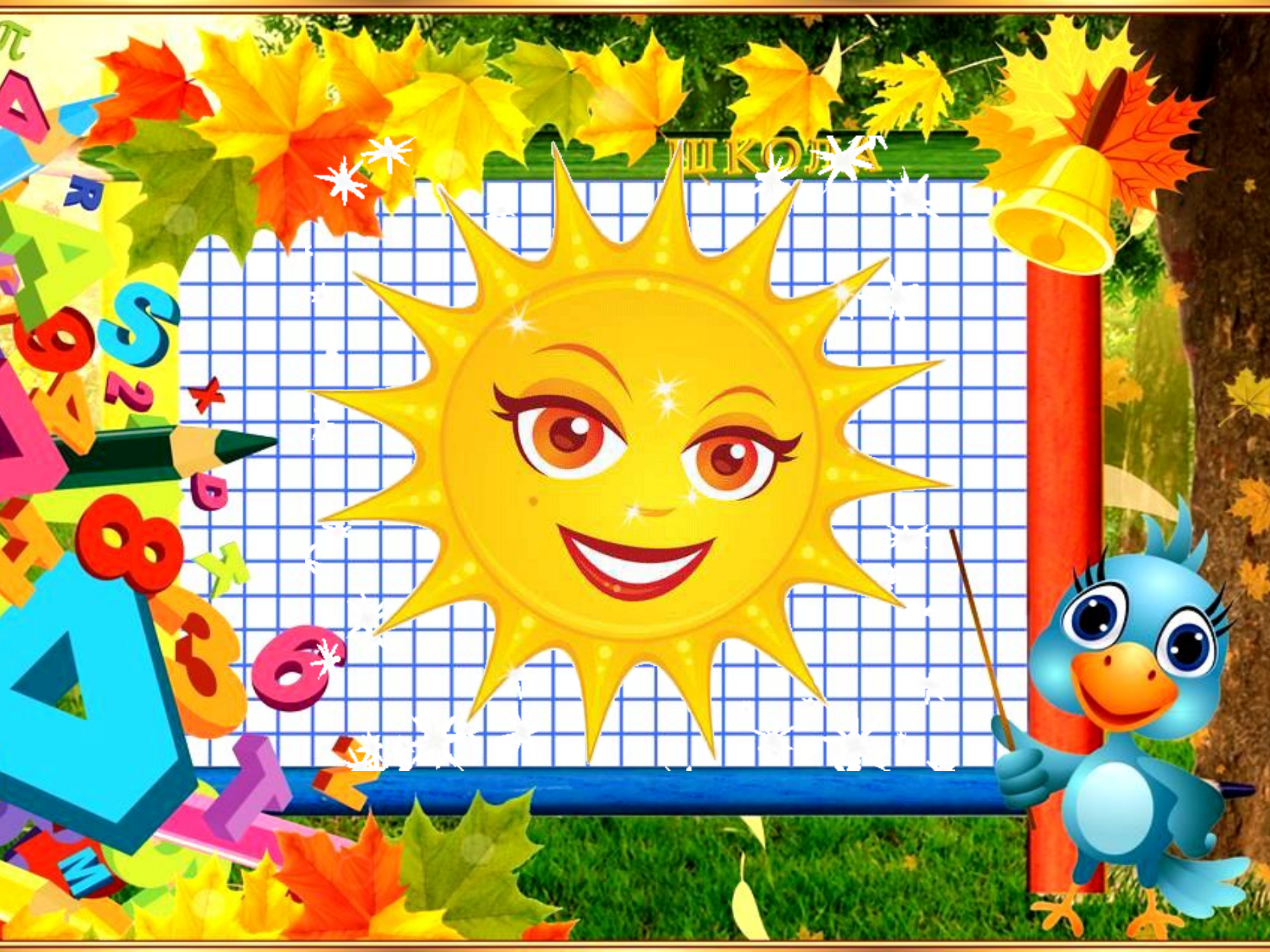
ШКОЛА

Укажите число, следующее за числом 36

41

35

39

37

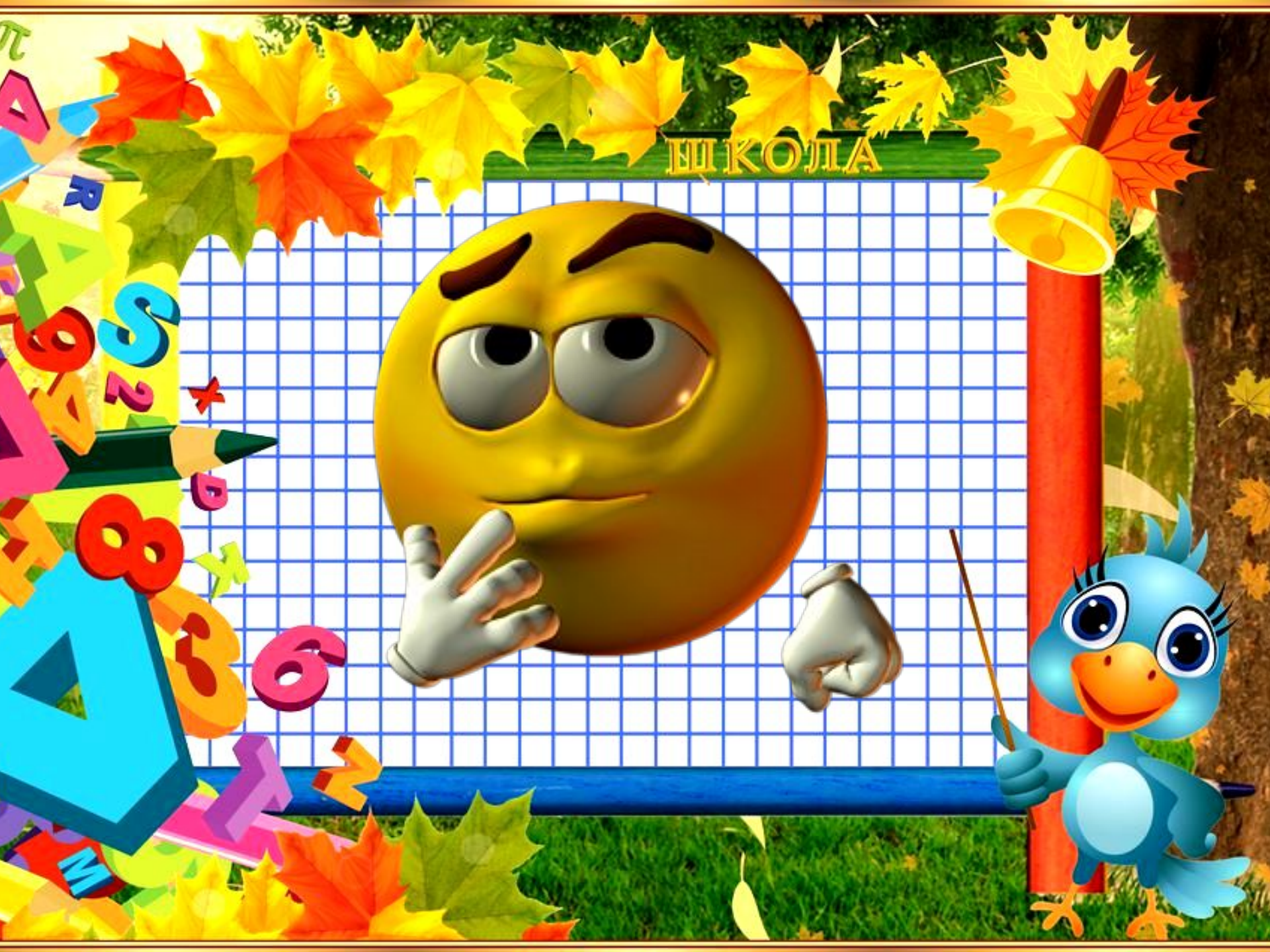
ШКОЛА

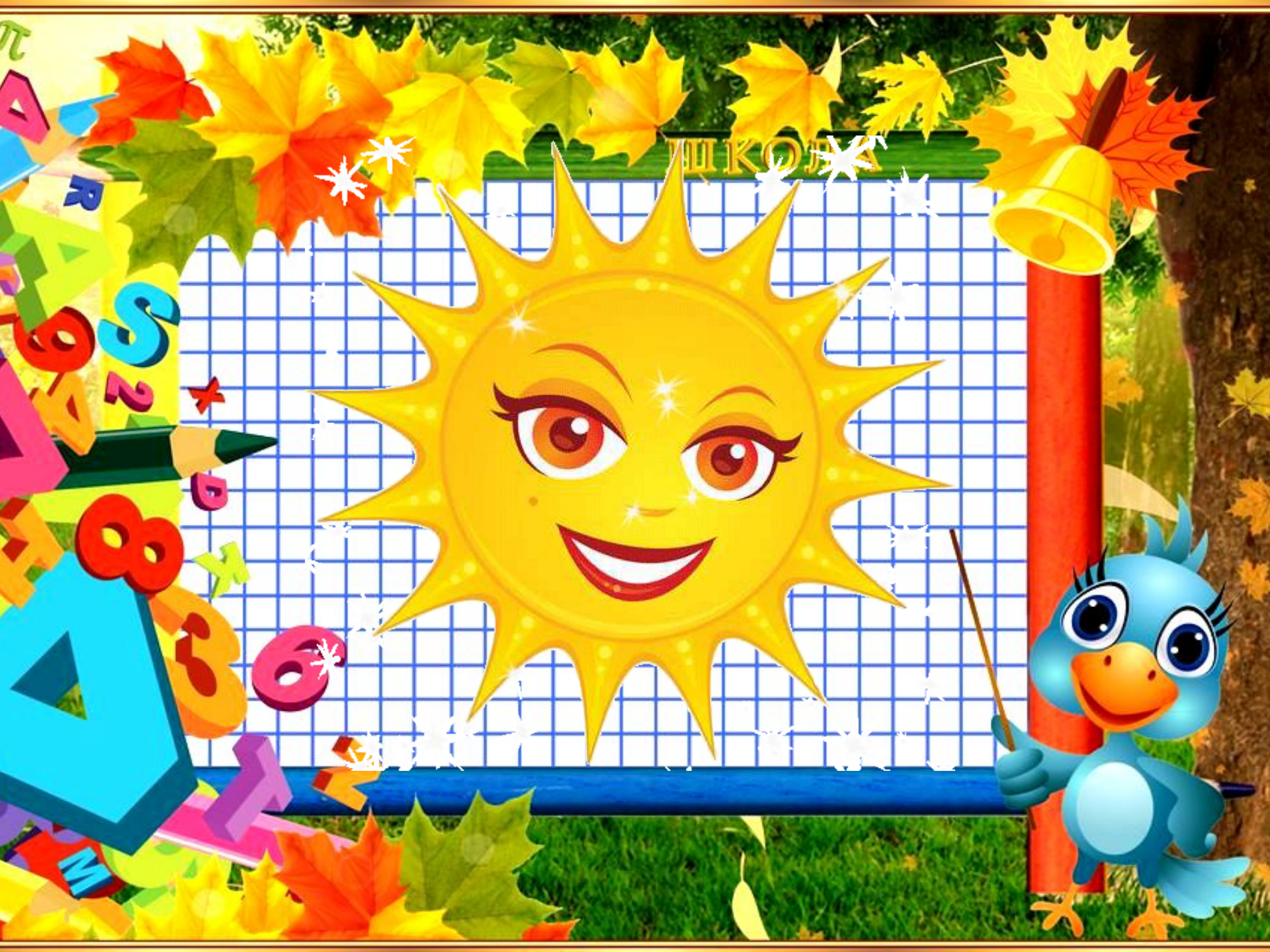
ШКОЛА

Если число 6 уменьшить на 3, то получится

3

8

18

2

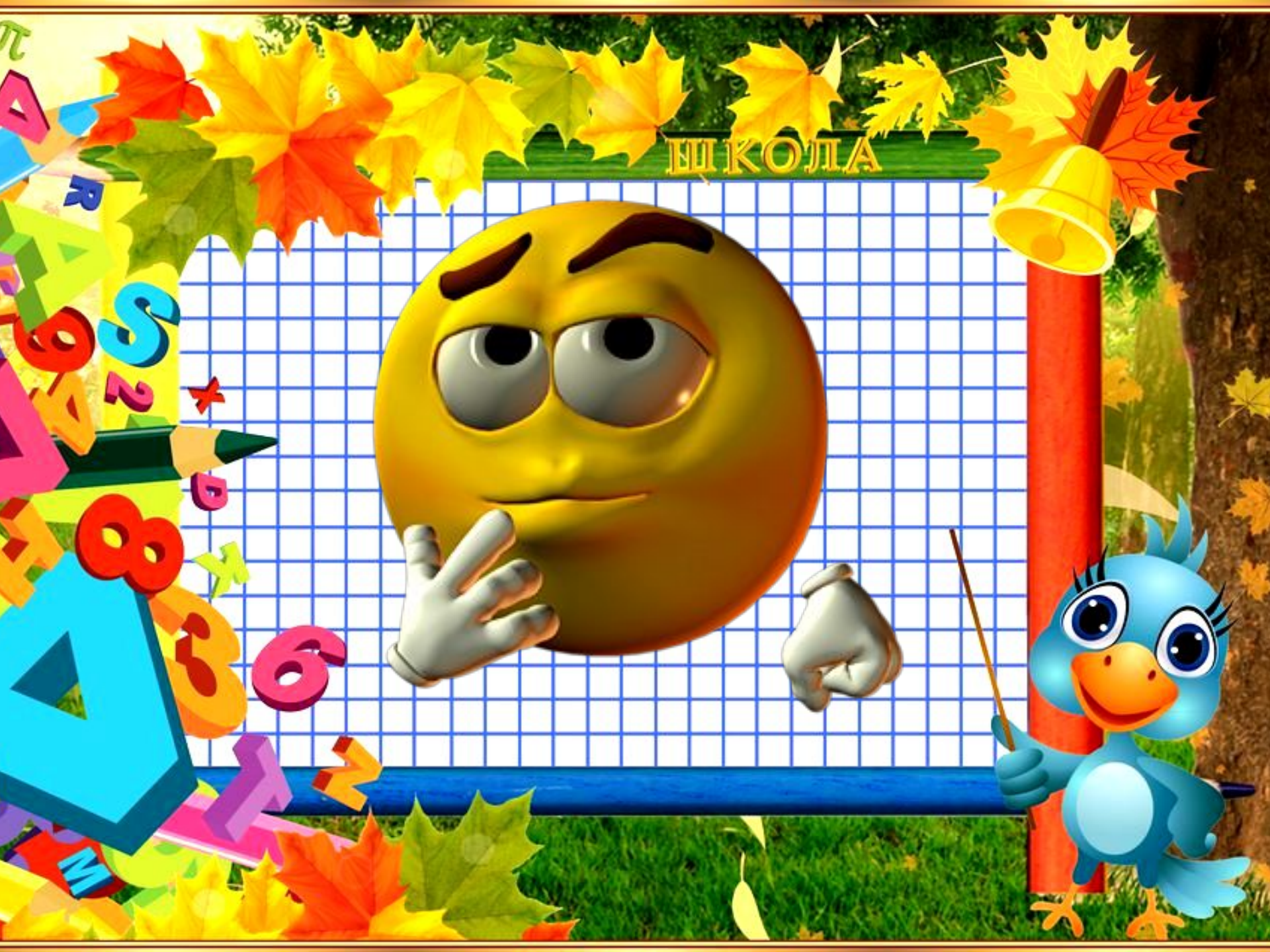
ШКОЛА

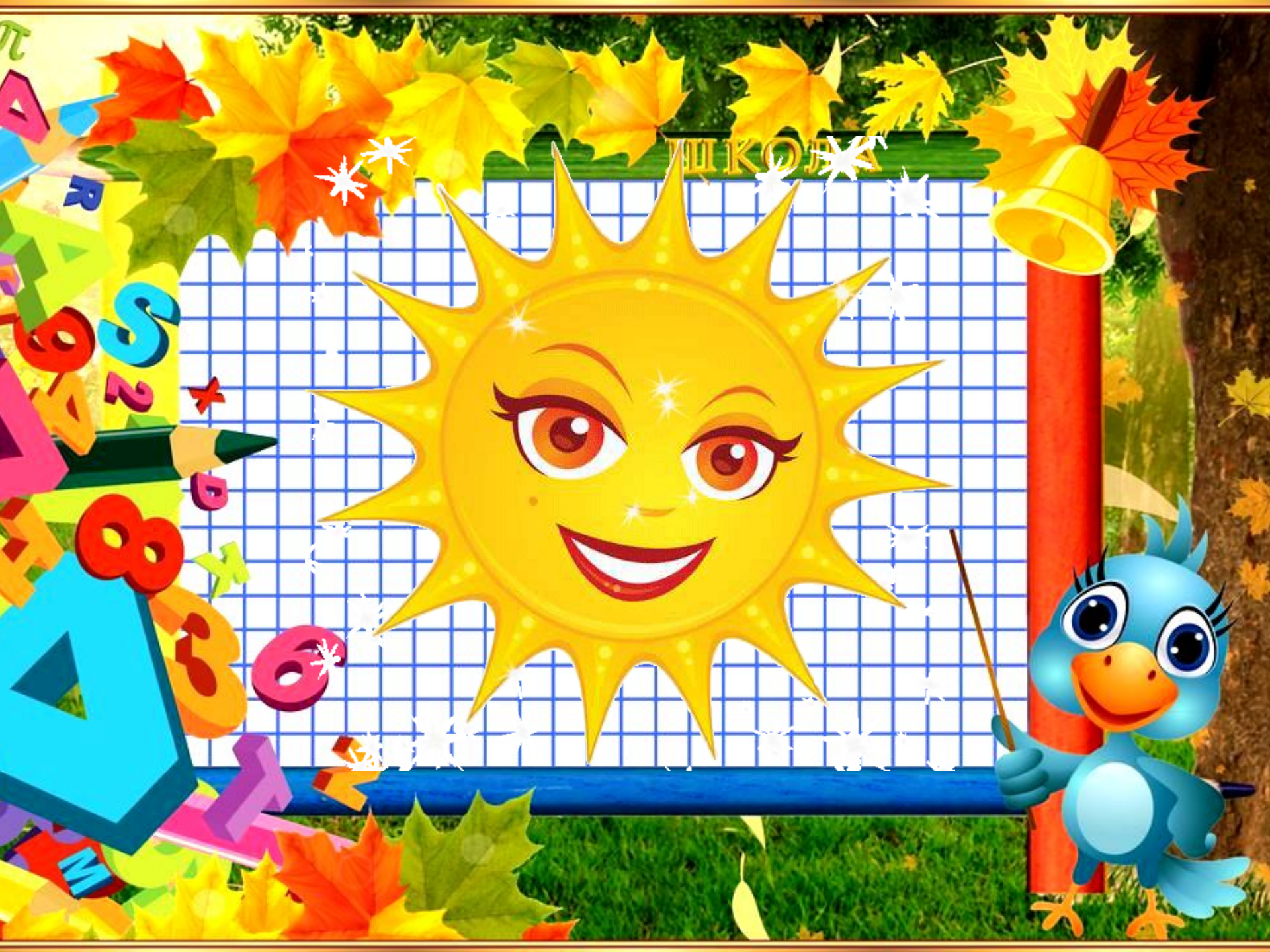
ШКОЛА

Найди пример с ответом 20

40-2

20+1

19+1

10-2

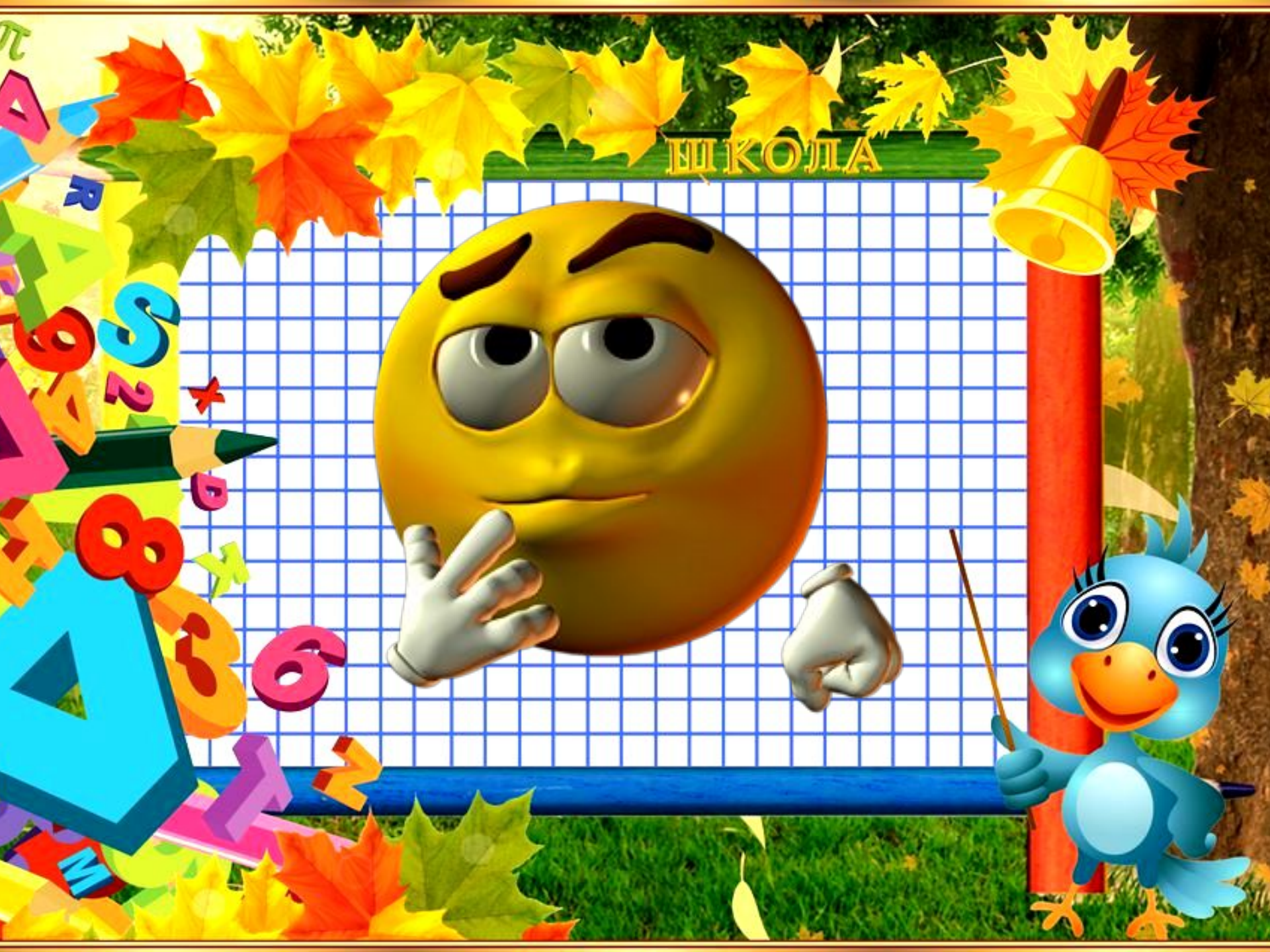
ШКОЛА

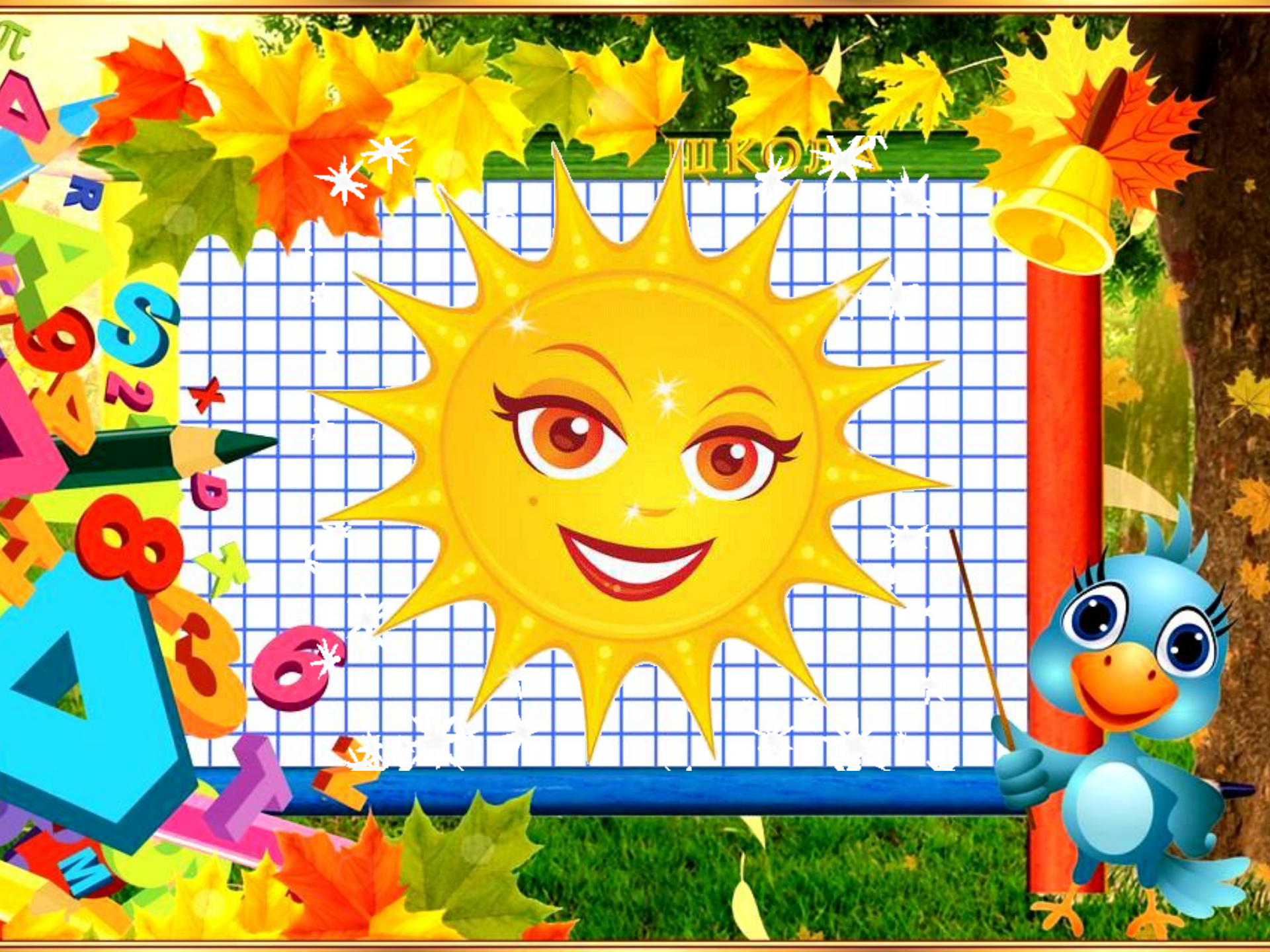
ШКОЛА

В корзинке 6 конфет и 7 пирожных.
Сколько всего сладостей в корзинке?

1

15

13

17

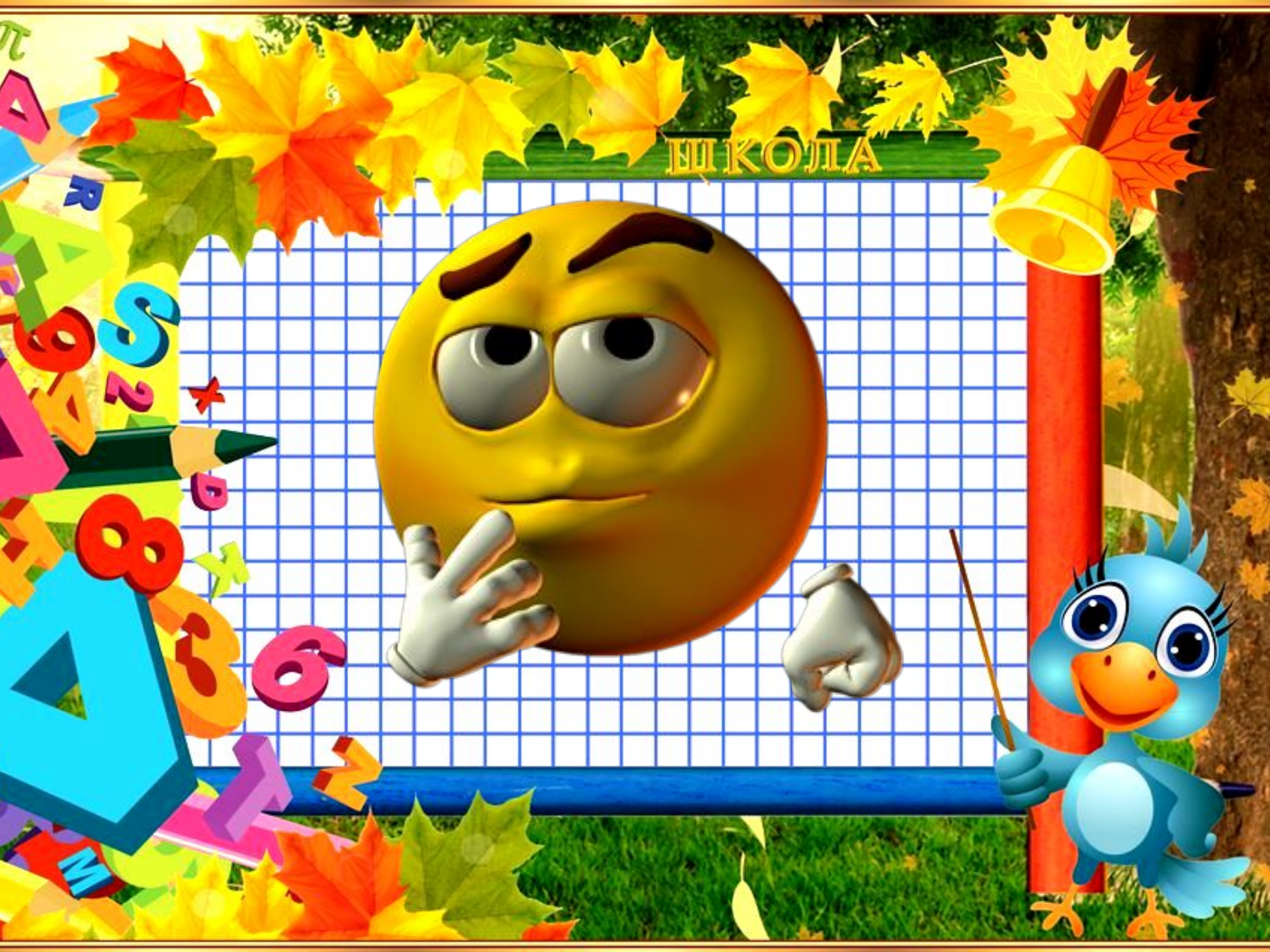
ШКОЛА

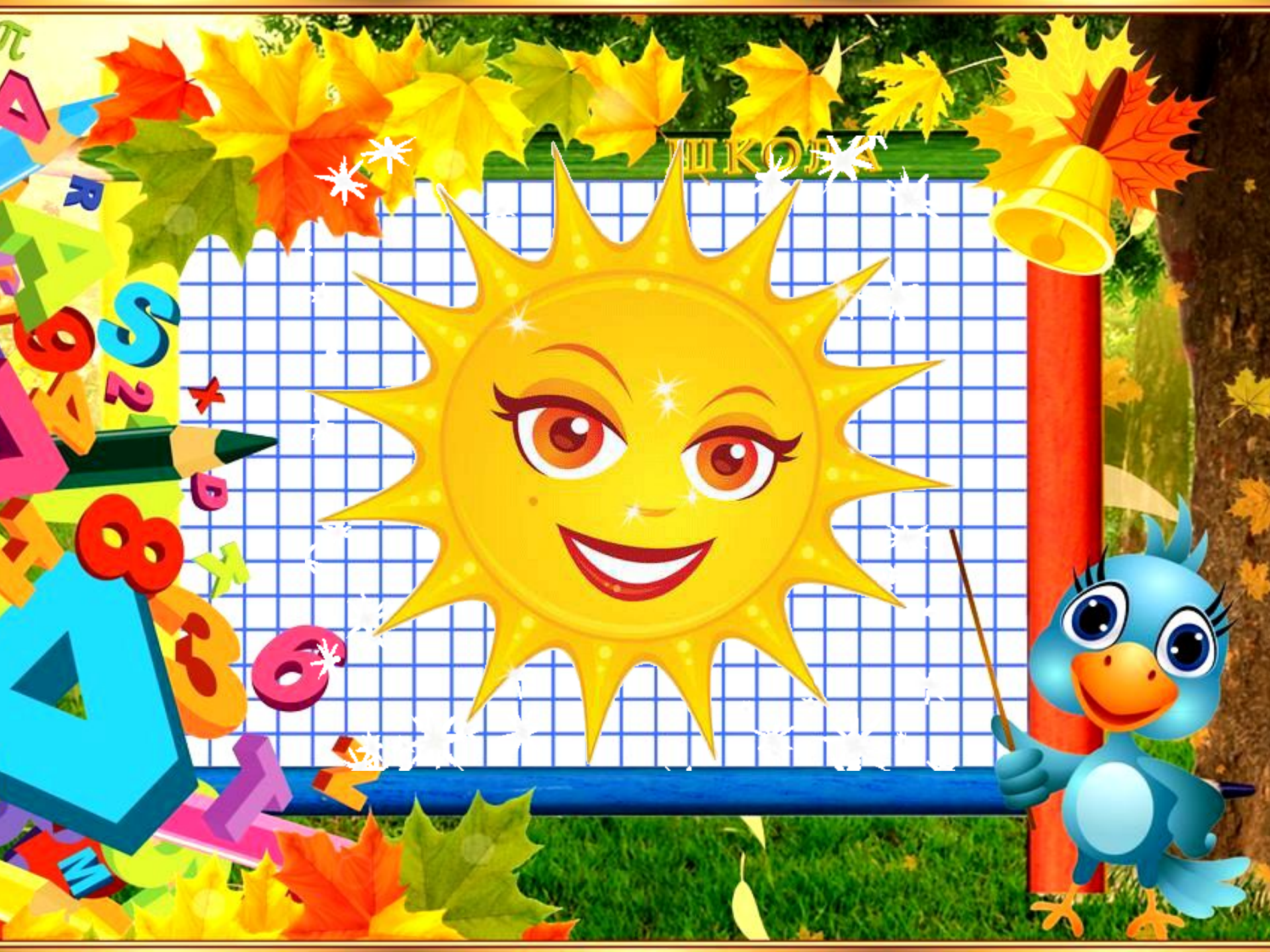
ШКОЛА

Какой знак нужно поставить вместо звёздочки, чтобы выражение было верным?

7+9 * 60-3

=

<

>

никакой

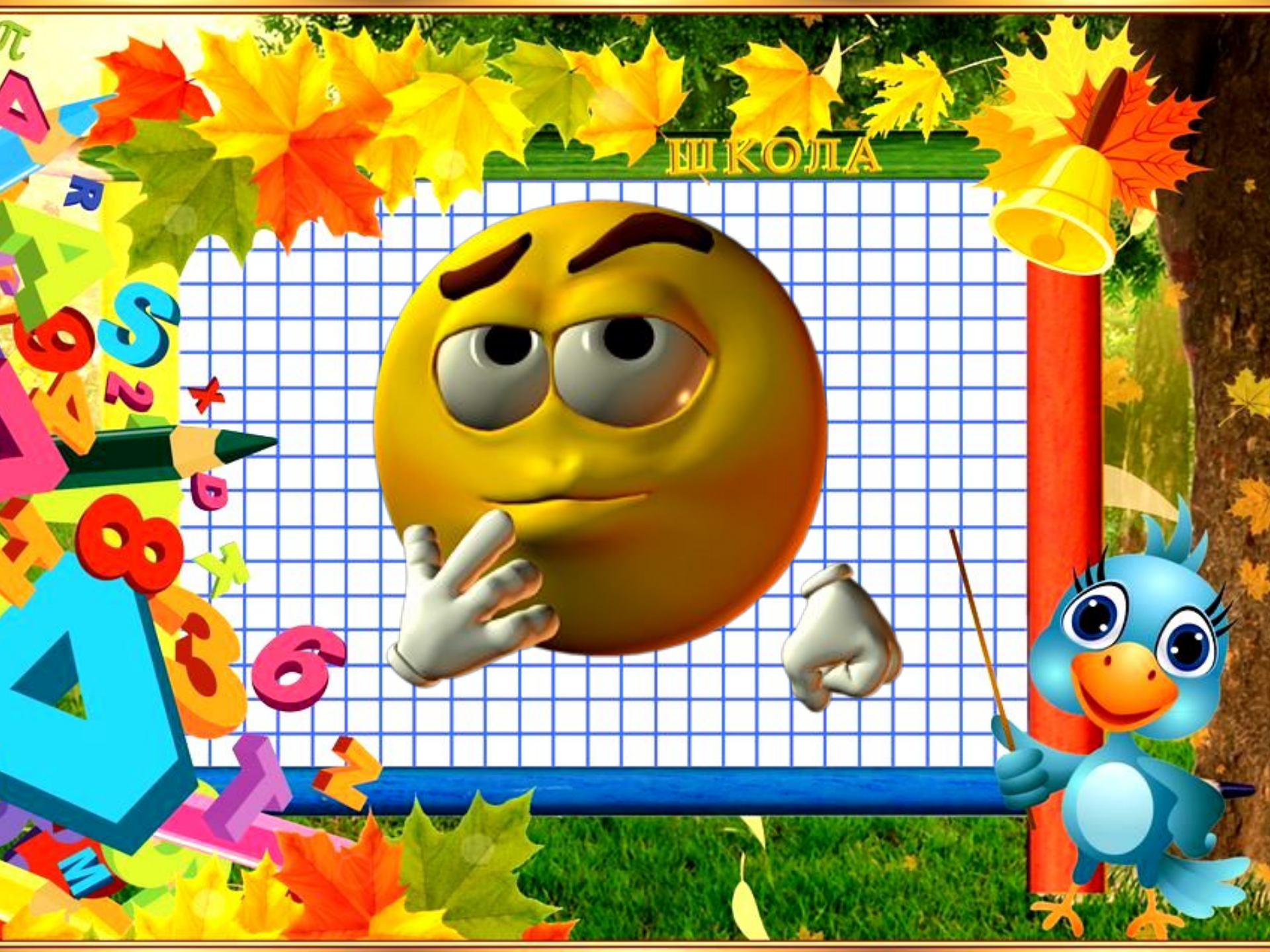
ШКОЛА

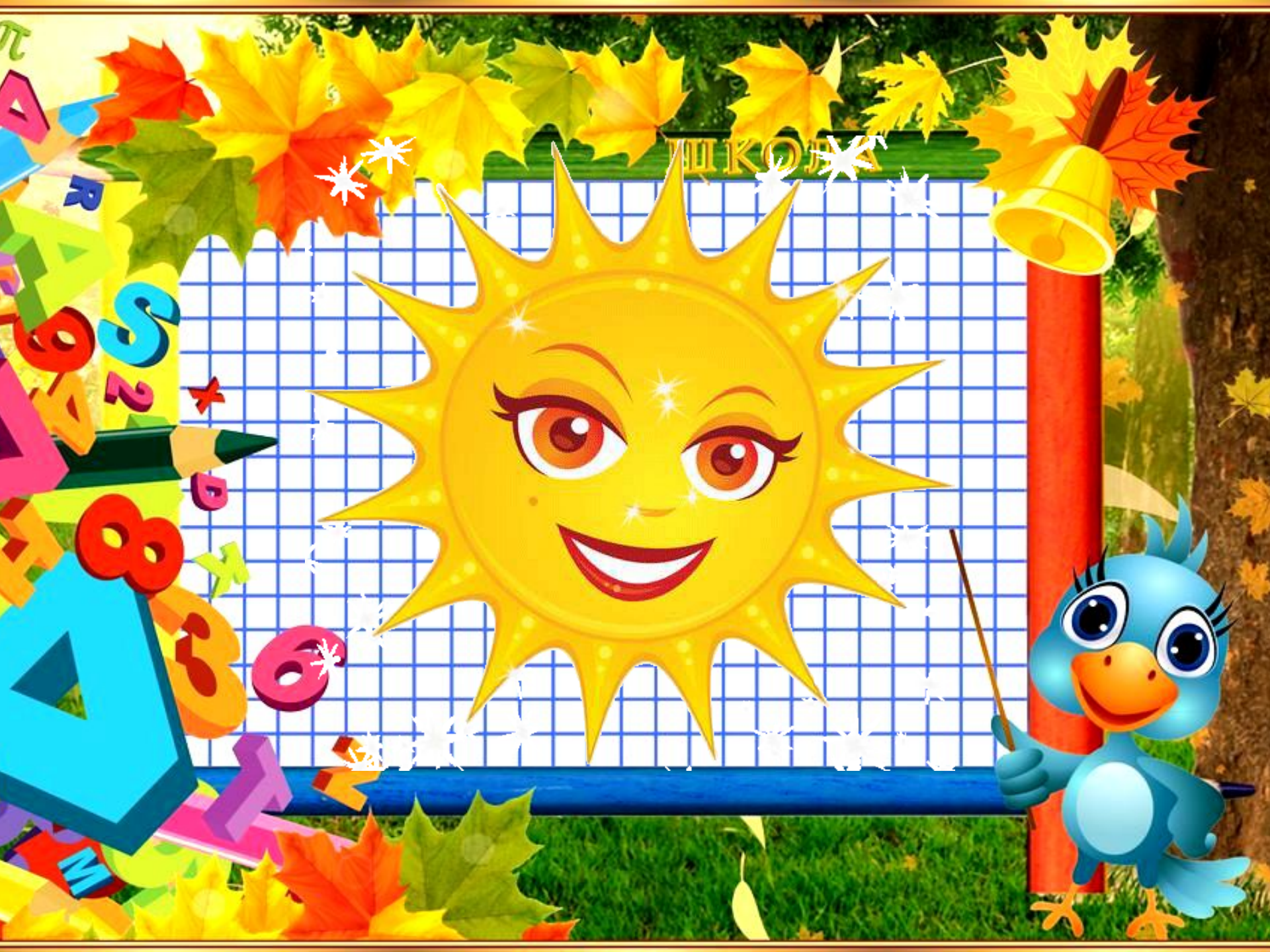
ШКОЛА

Какое число нужно поставить вместо пропуска, чтобы равенство было верным?

7-2+… = 13

8

3

11

5

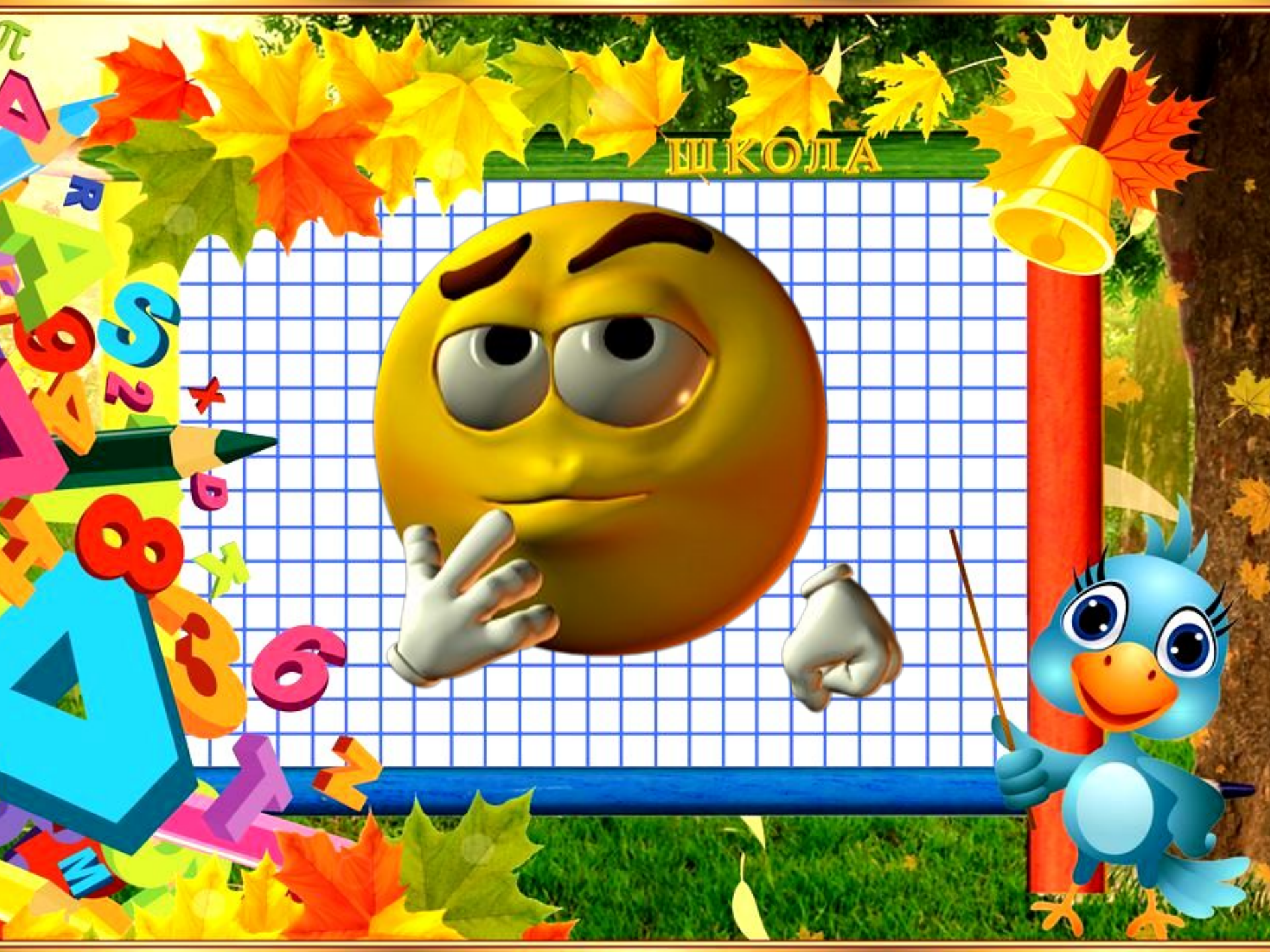
ШКОЛА

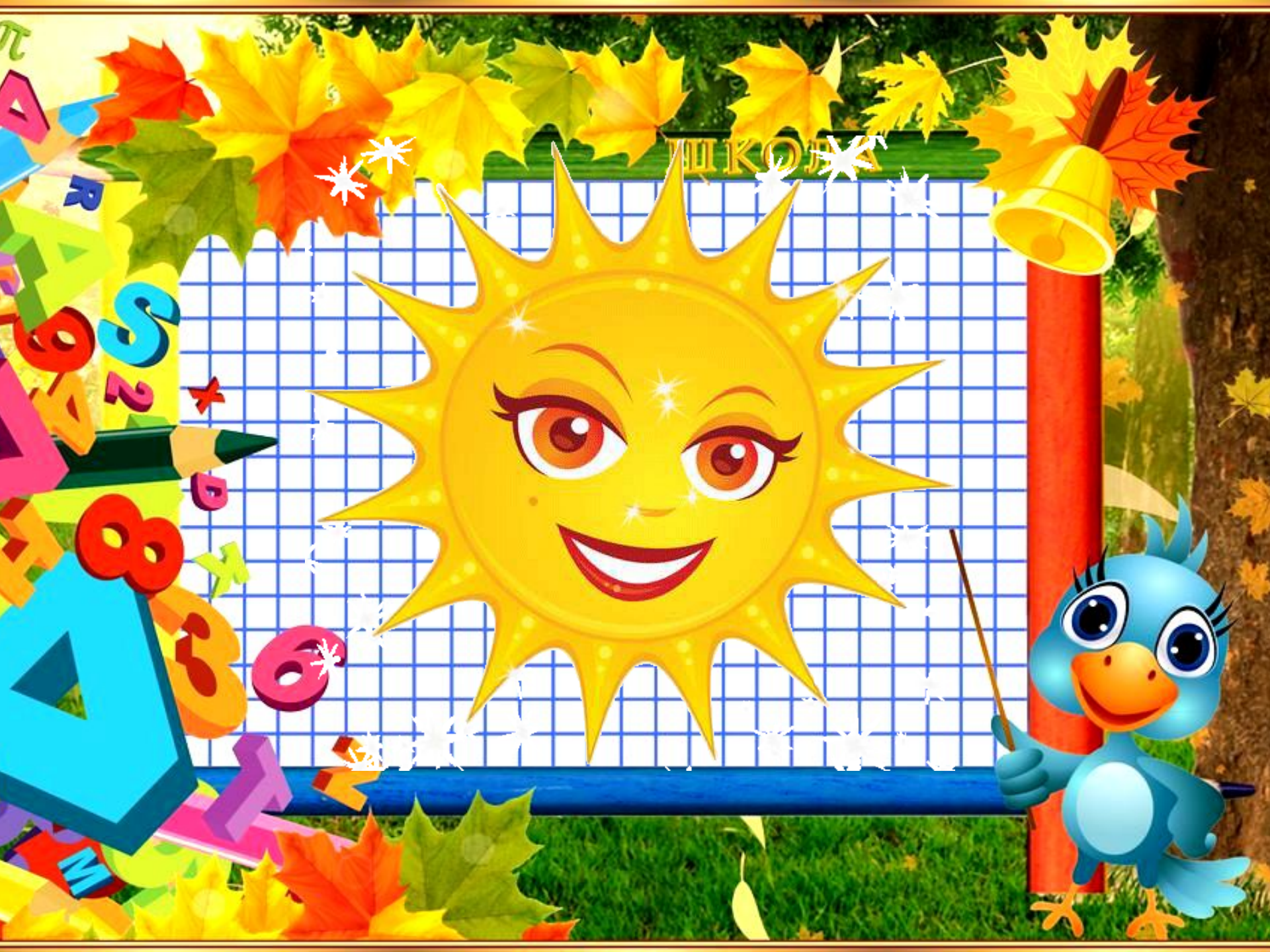
ШКОЛА

Запись, в которой стоит знак «+» называют

разность

равенство

сумма

неравенство

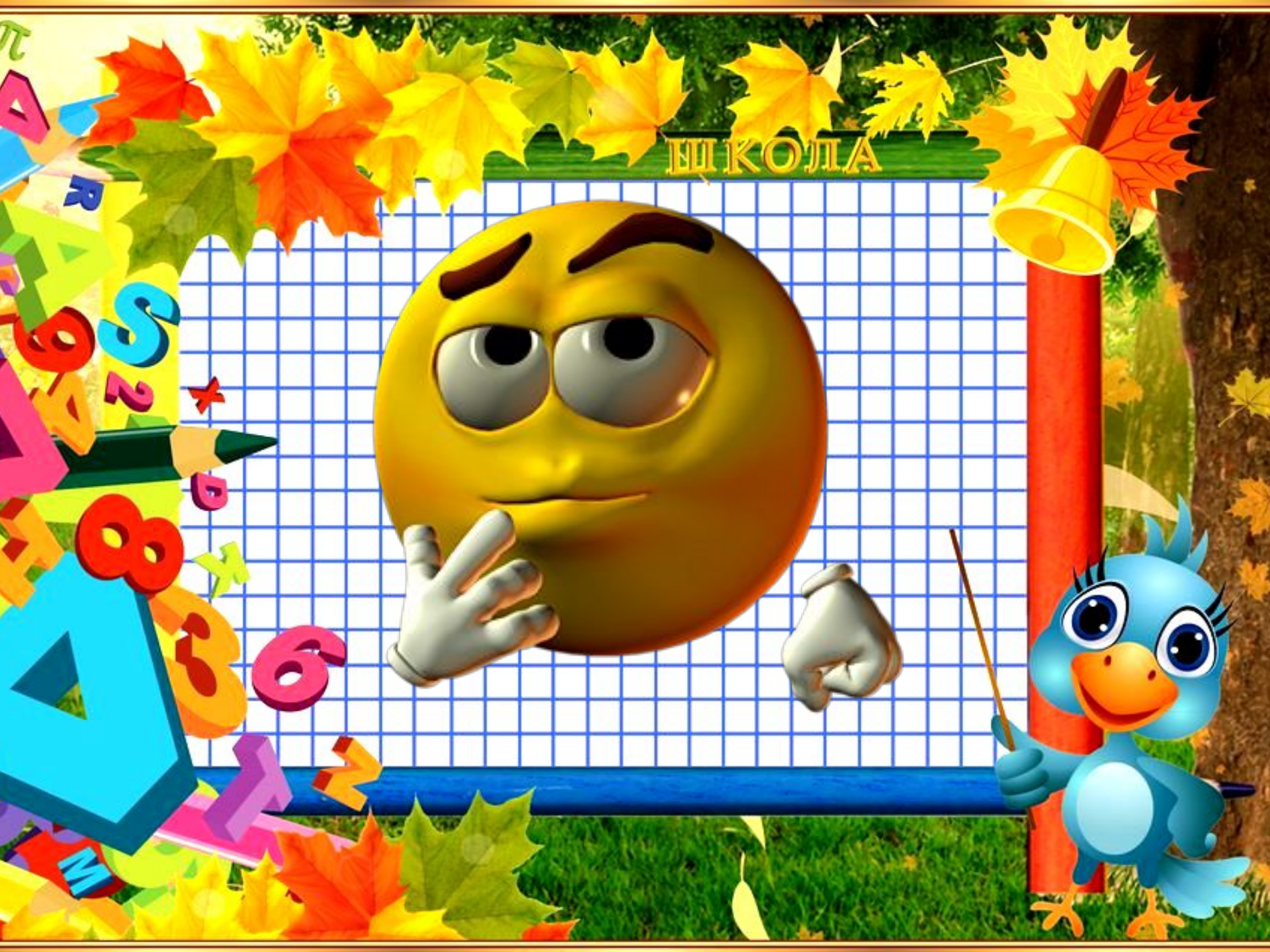
ШКОЛА

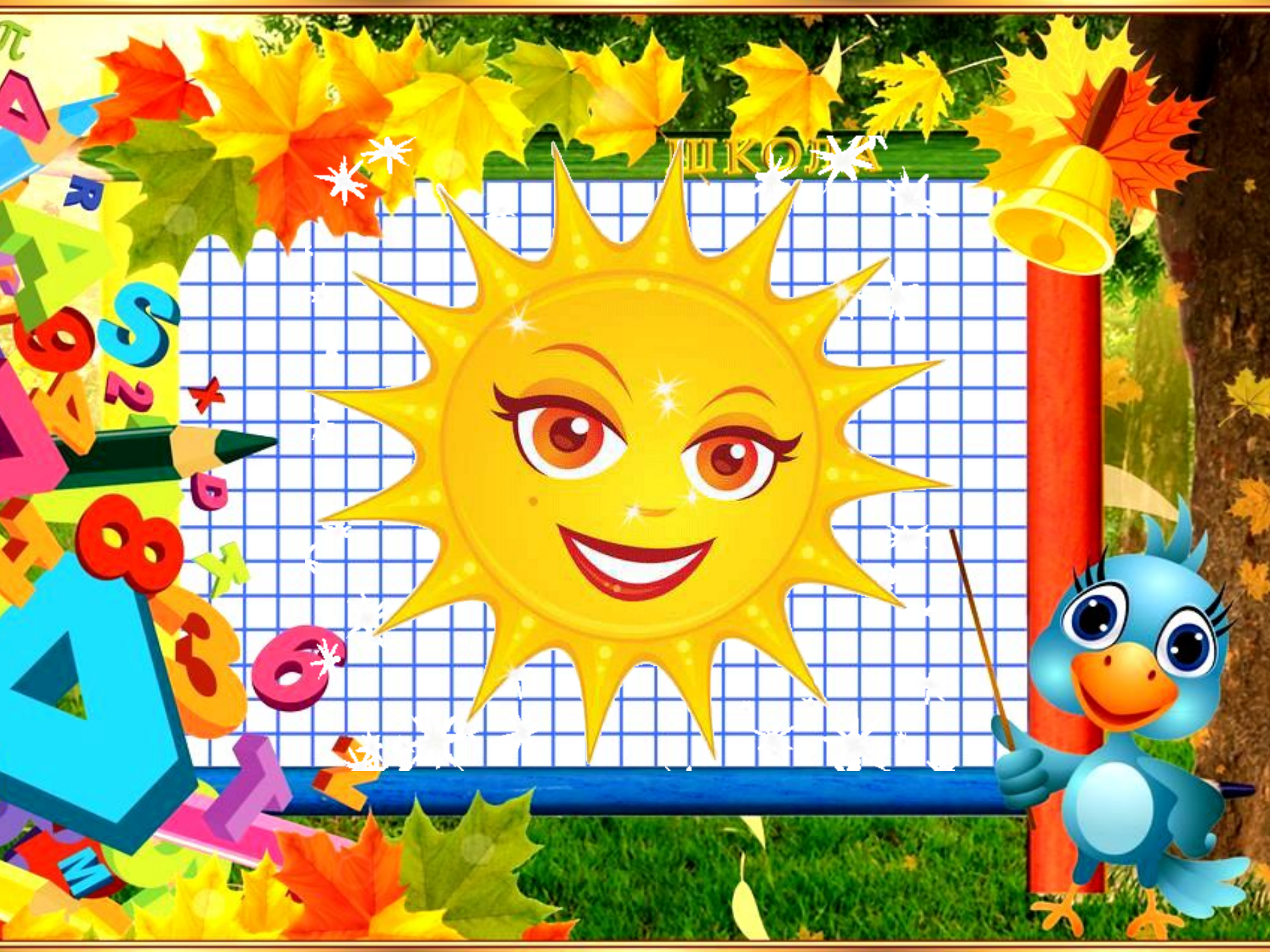
ШКОЛА

Какое число на 6, меньше чем 14?

10

8

20

9

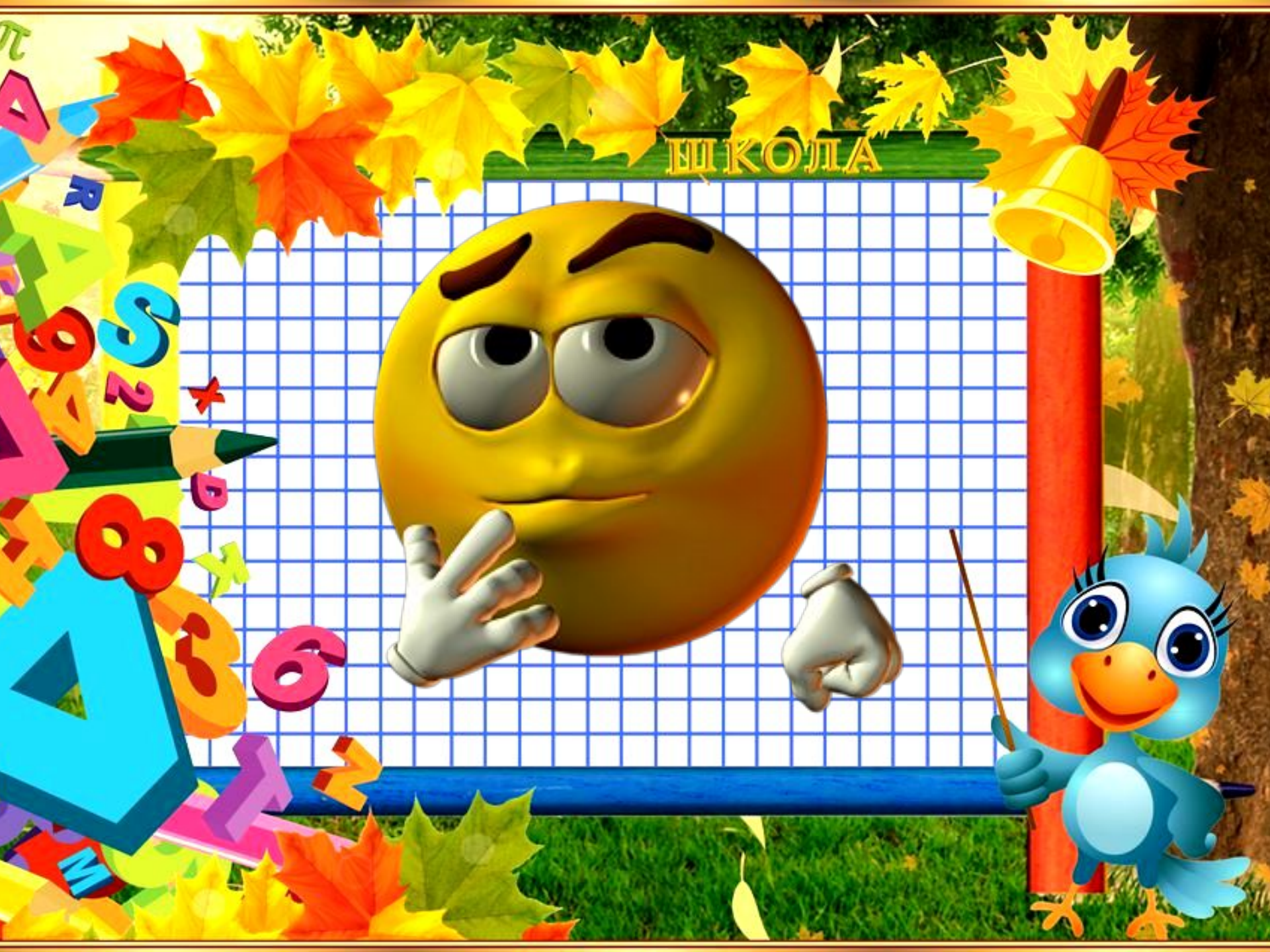
ШКОЛА

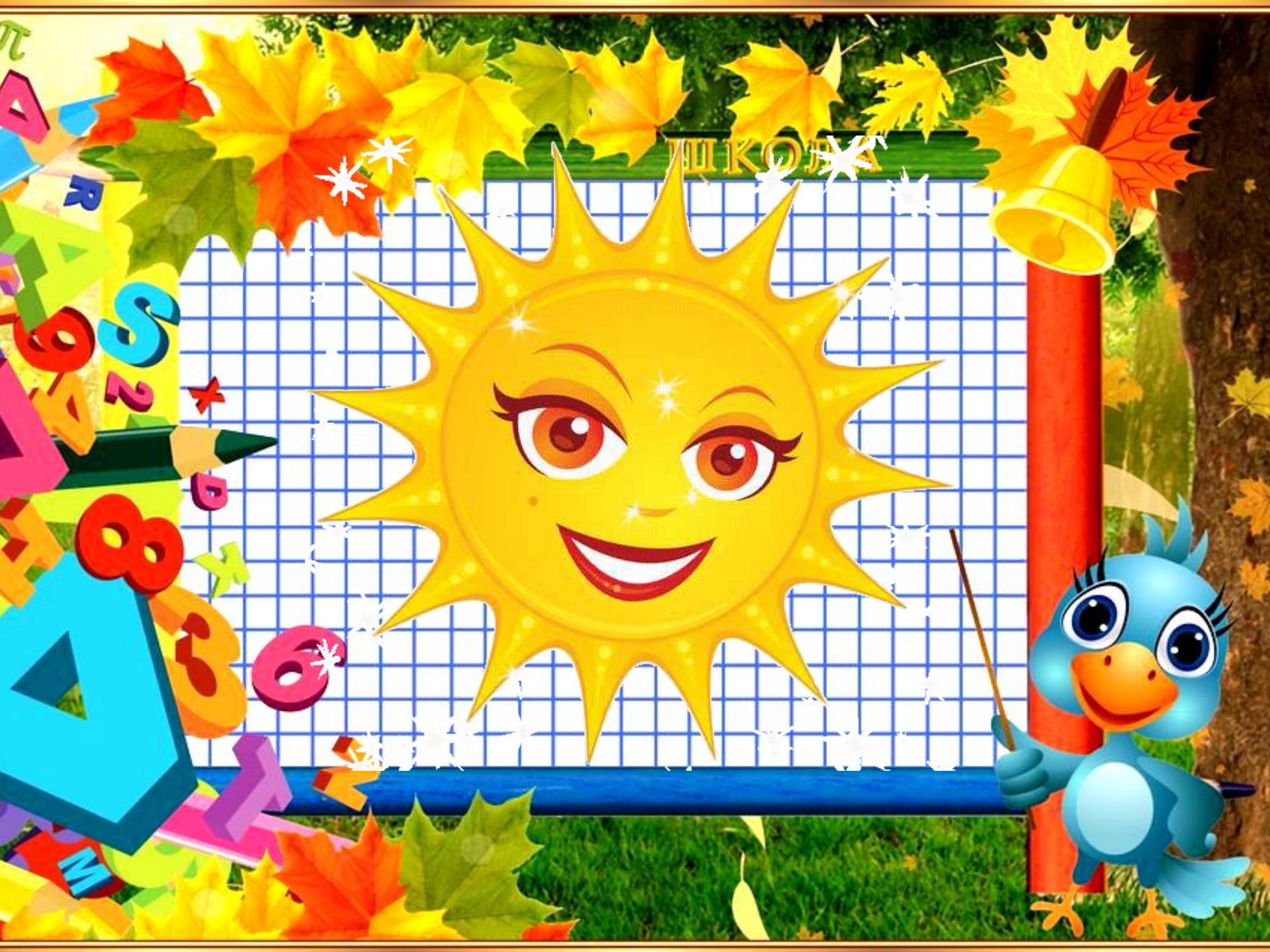
ШКОЛА

Как называется число, которое состоит из одного символа?

однозначное

двузначное

односоставное

двусоставное

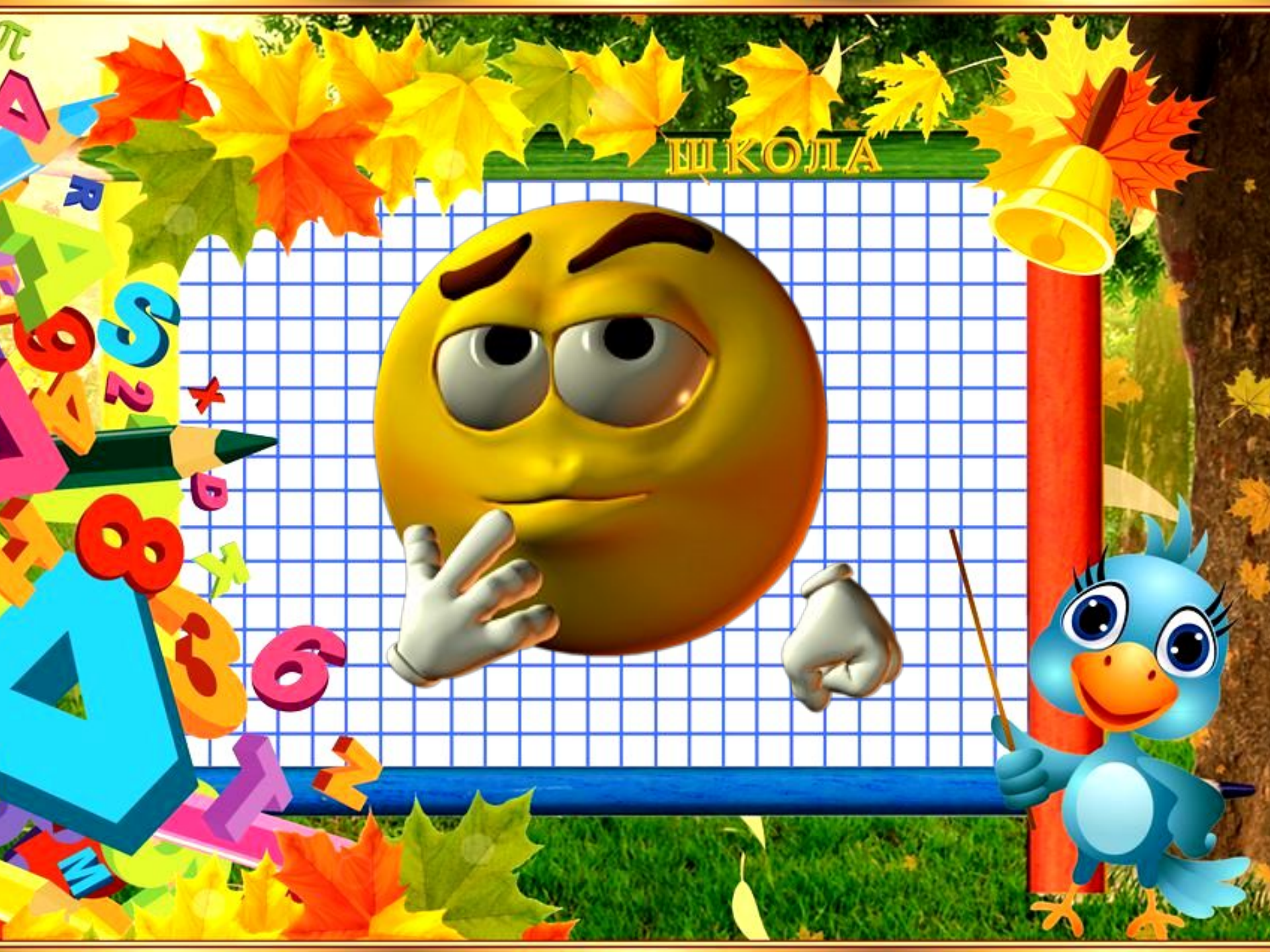
ШКОЛА

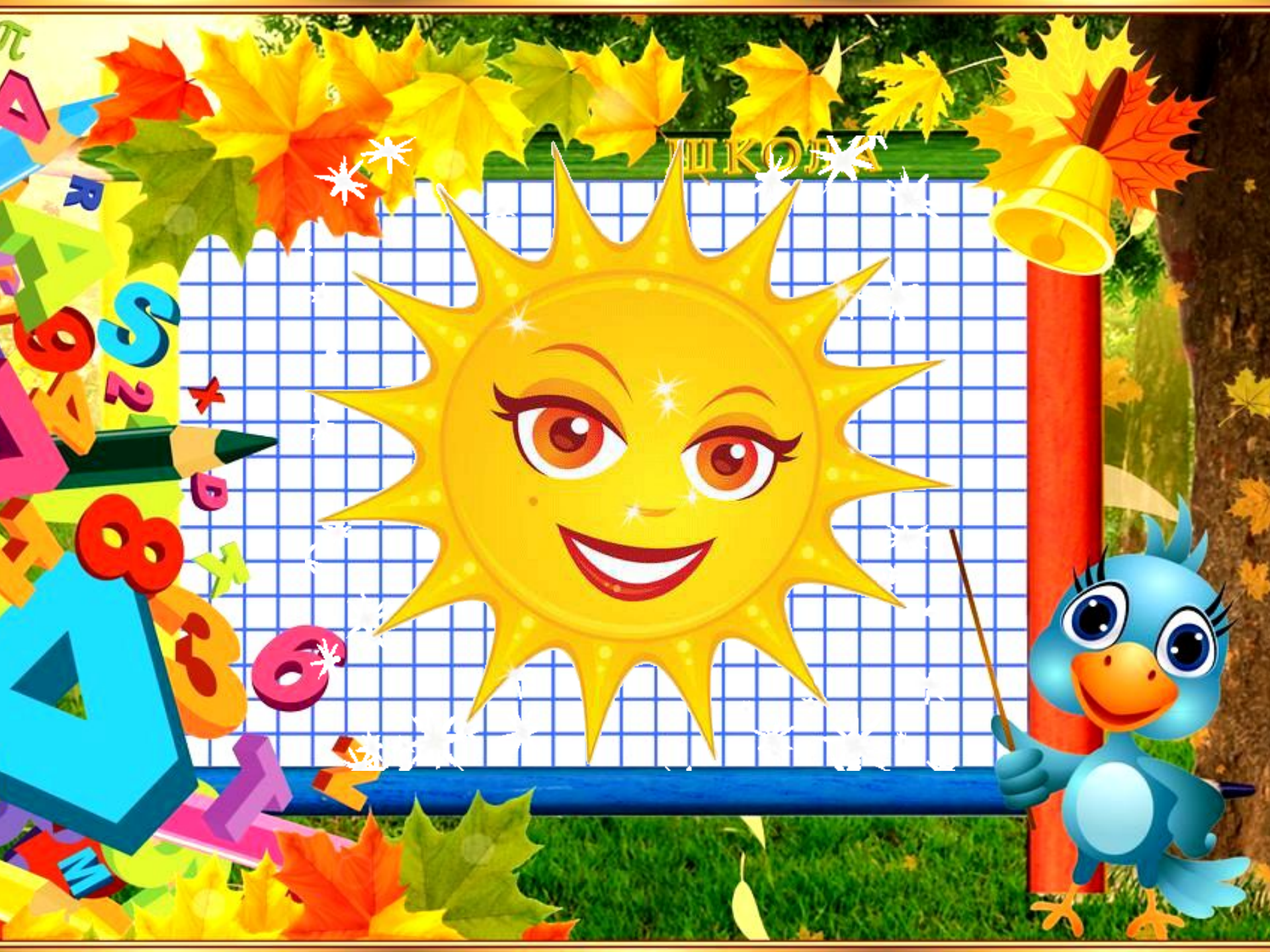
ШКОЛА

# МОЛОДЕЦ!!!

# Используемые источники


- http://img0.liveinternet.ru/images/attach/c/3/122/110/122110234_4.png
- http://forumsmile.ru/u/f/9/5/f9596a0bdbc8118b60e4db519f365320.png
- http://www.playcast.ru/uploads/2014/12/04/10934971.gif
- http://odvas.ru/_ph/116/2/645670521.gif
- http://i1151.photobucket.com/albums/o628/dani793/ES/BA/fuegos-artificiales_zpsf60f2d4a.gif
- http://img0.liveinternet.ru/images/attach/b/4/103/664/103664462_large_1.jpg
- Учебник по математике 1 класс Петерсон Л.Г.