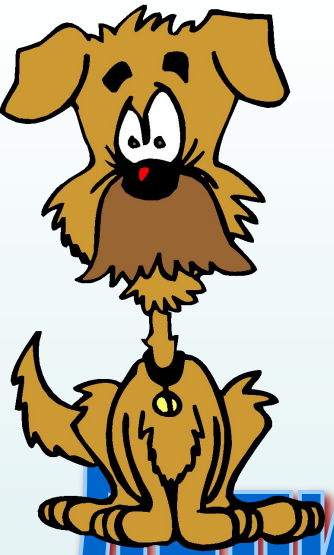

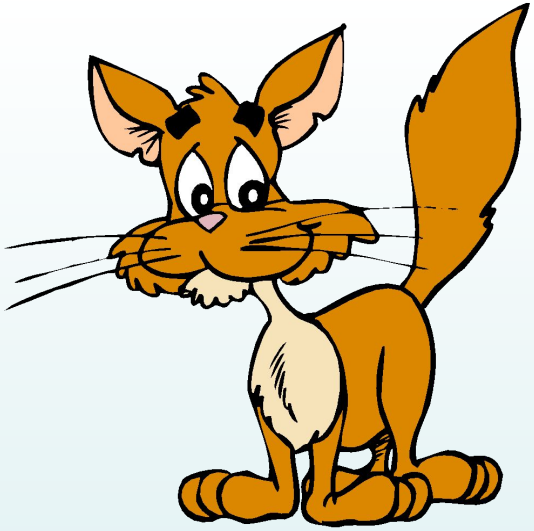

Делители.
Наибольший общий делитель.
Наименьшее общее кратное.

Каратанова Марина Николаевна
МКОУ СОШ №256 ГО ЗАТО г.Фокино

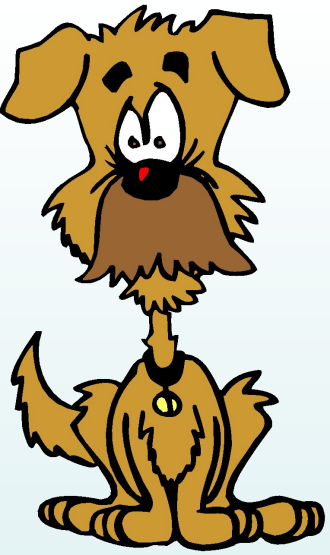

Решите уравнения

84 : л = 14	л =	6
84 : т = 7	т =	12
84 : е = 21	е =	4
84 : л = 4	л =	21
84 : ь = 3	ь =	28
84 : д = 28	д =	3
84 : е = 6	е =	14
84 : и = 12	и =	7

л =	6
т =	12
е =	4
л =	21
ь =	28
д =	3
е =	14
и =	7

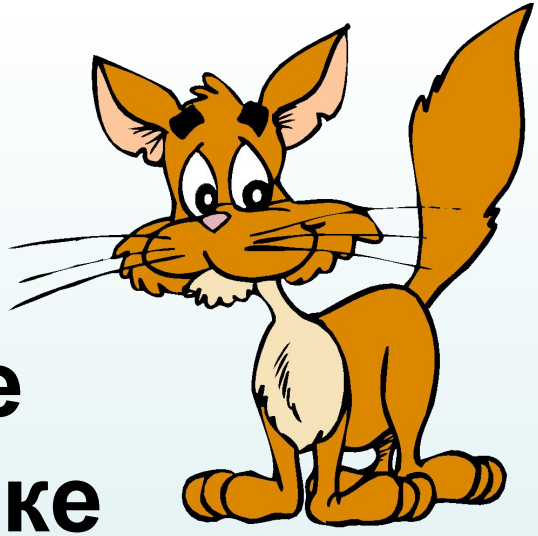

Расположите числа в порядке возрастания

3	4	6	7	12	14	21	28

Делитель

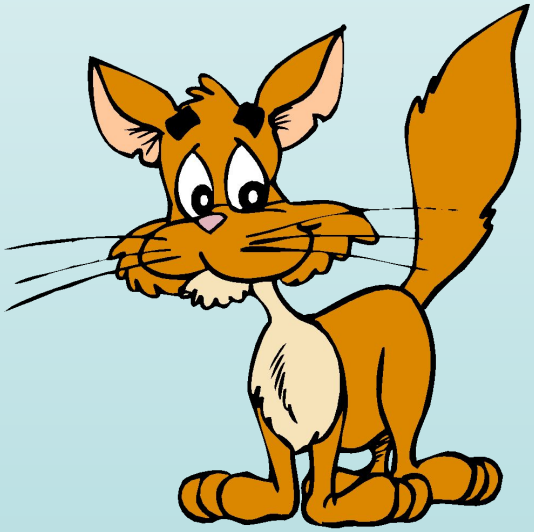

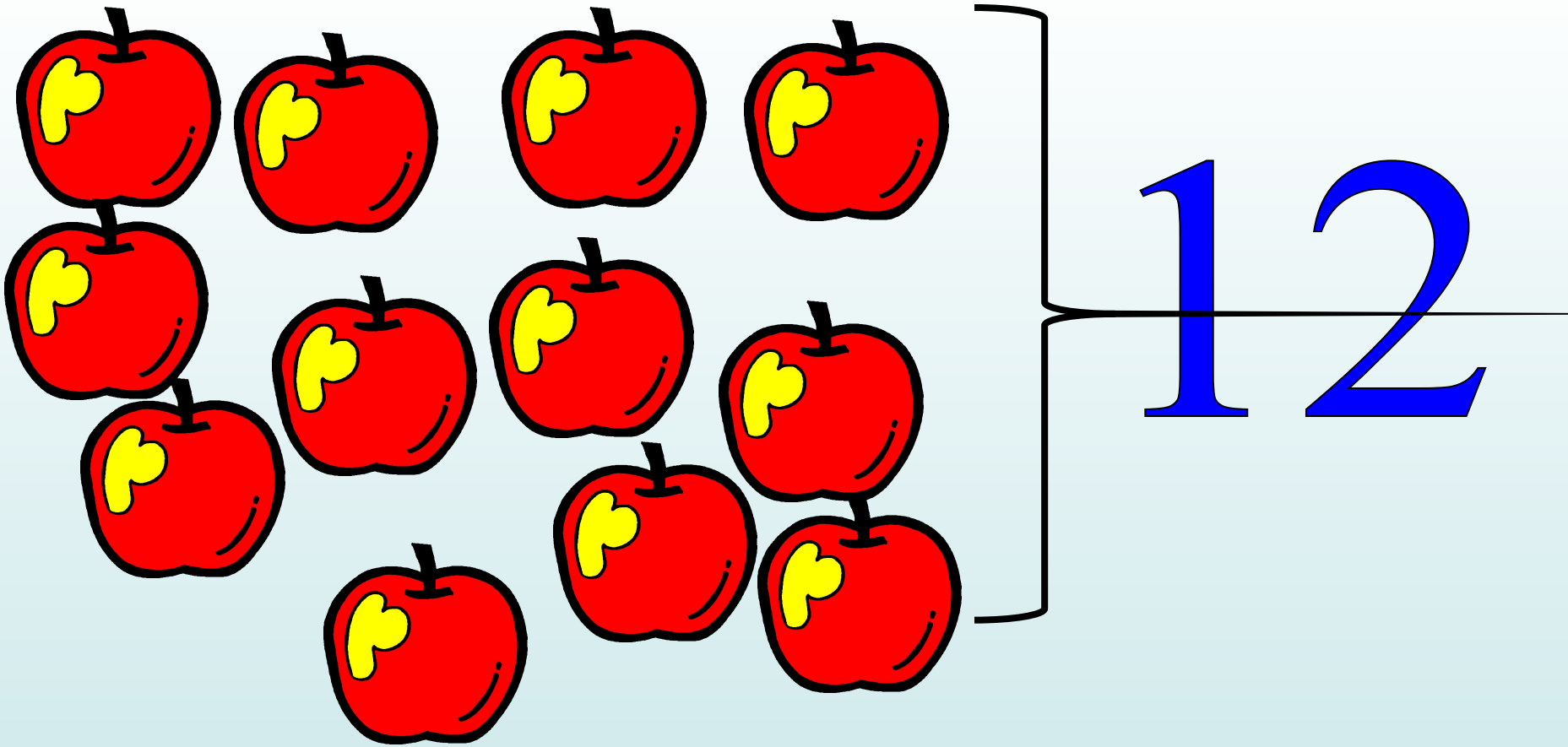

Назовите все возможные варианты деления 12 яблок на равные части

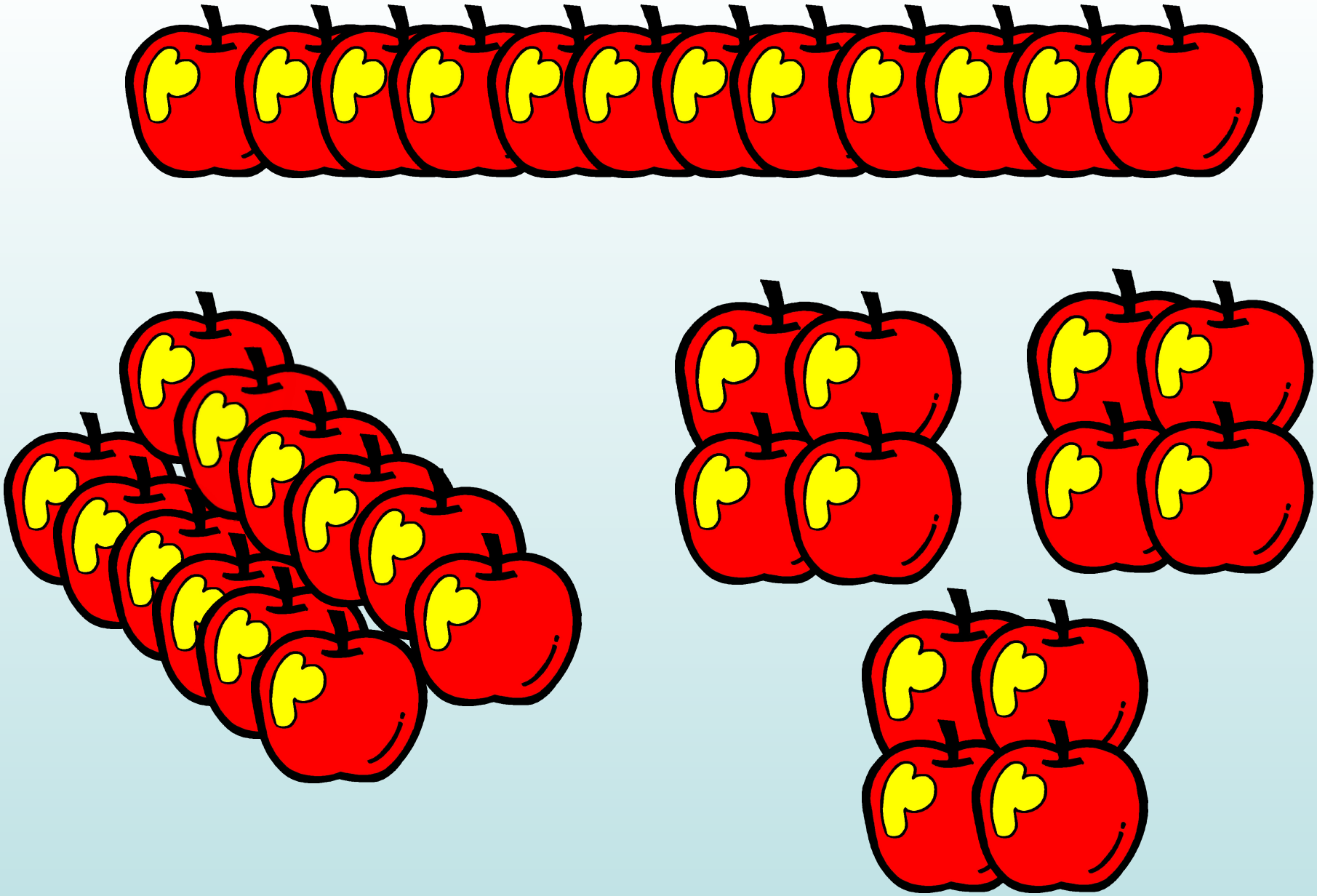

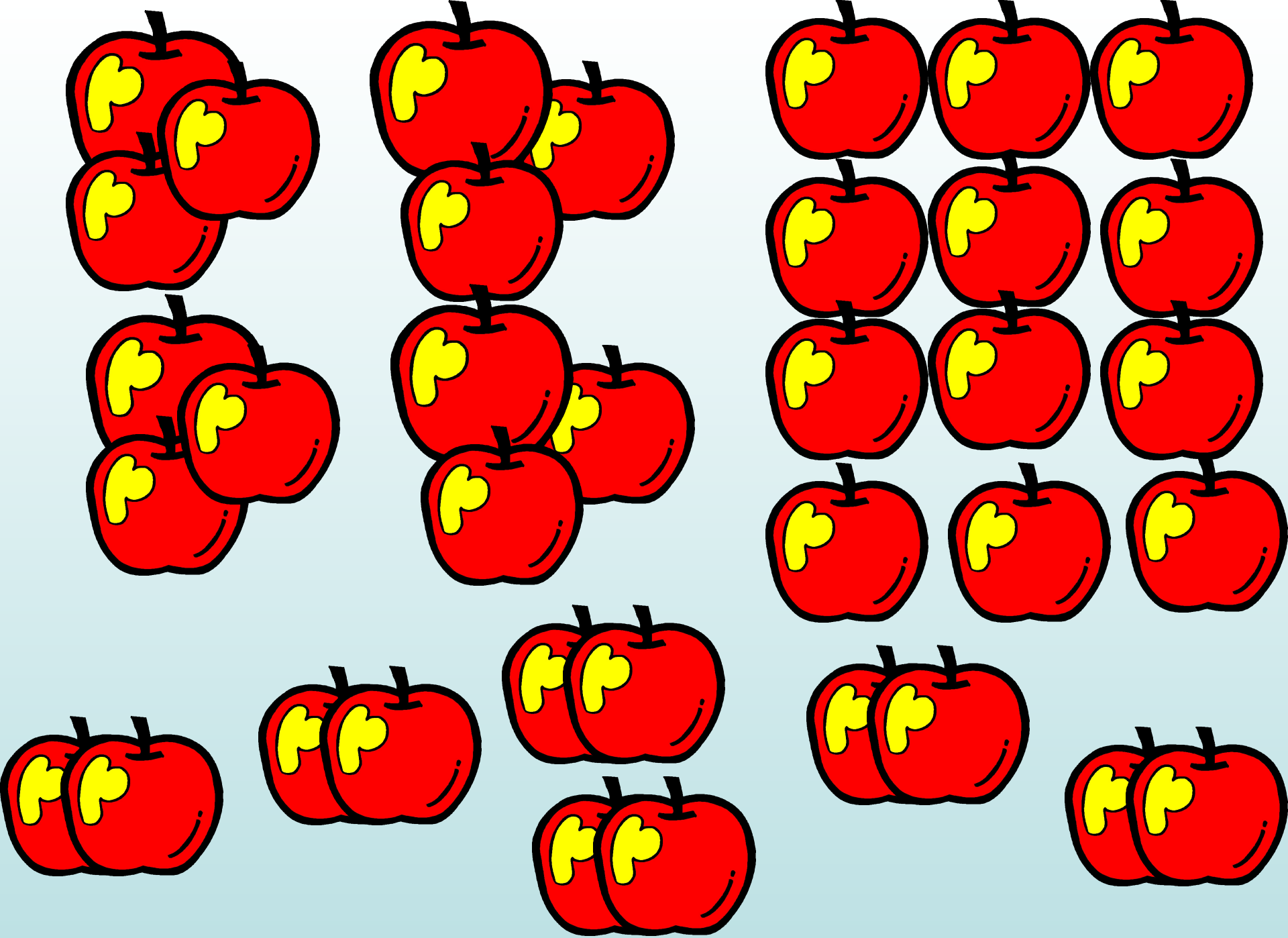

Делителем натурального числа а называют натуральное число, на которое а делится без остатка.

12: 1, 2, 3, 4, 6, 12

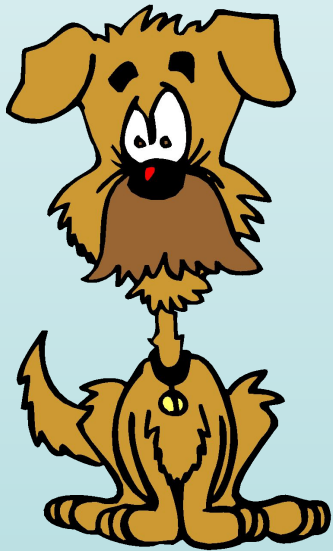

Найдите все делители для чисел:

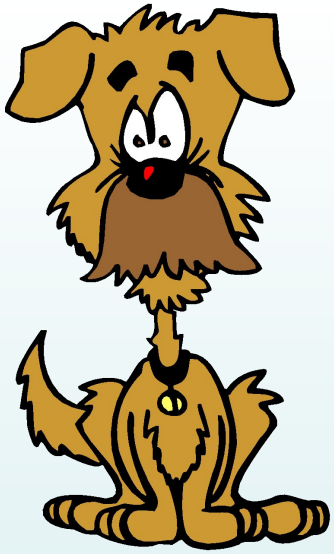

9: 1, 3, 9

18: 1, 2, 3, 6, 9, 18

15: 1, 3, 5, 15

20: 1, 2, 4, 5, 10, 20

36: 1, 2, 3, 4, 6, 9, 12, 18, 36

48: 1, 2, 3, 4, 6, 8, 12, 16, 42, 48

Из общих делителей выделите наибольшее число:

Подчеркните общие делители чисел:

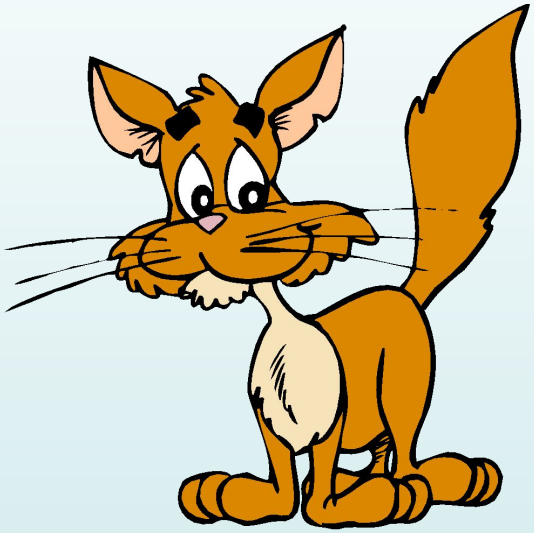

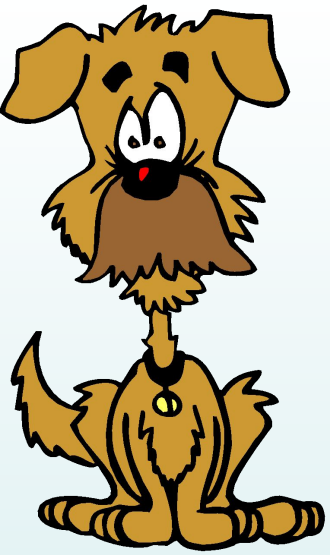

9: 1, 3, 9

18: 1, 2, 3, 6, 9, 18

15: 1, 3, 5, 15

20: 1, 2, 4, 5, 10, 20

36: 1, 2, 3, 4, 6, 9, 12, 18, 36

48: 1, 2, 3, 4, 6, 8, 12, 16, 42, 48

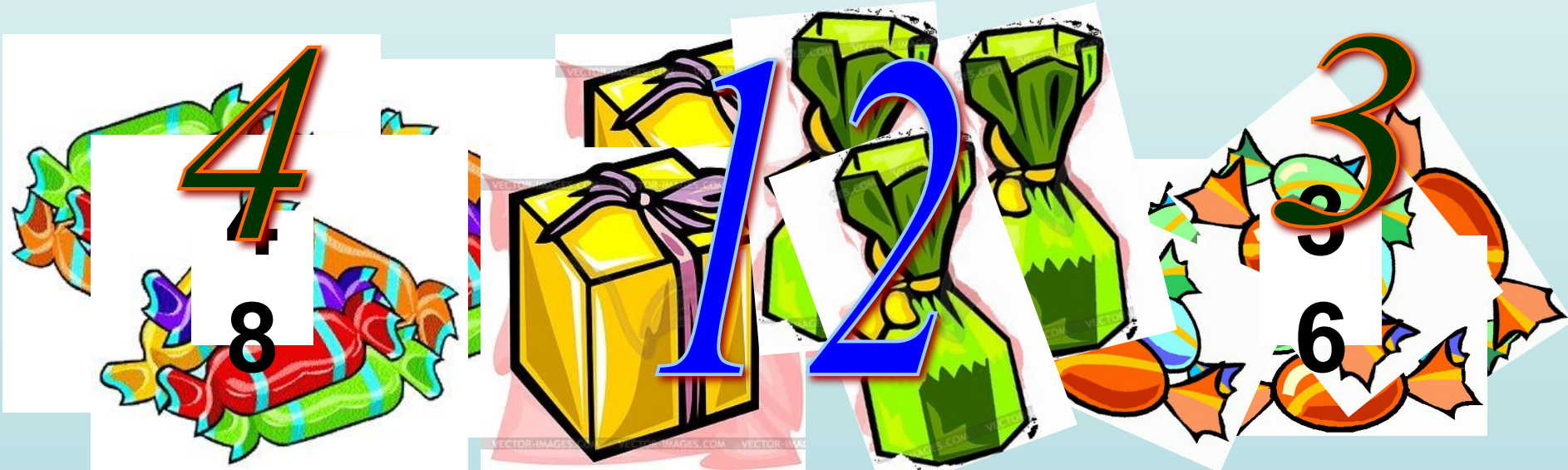

Какое наибольшее число одинаковых подарков можно составить из 48 конфет «Ласточка», и 36 конфет «Чебурашка» если надо использовать все конфеты

: 1, 2, 3, 4, 6, 8, 12, 16, 24, 48

: 1, 2, 3, 4, 6, 9, 12, 18, 36

Наибольший Общий Делитель

НОД

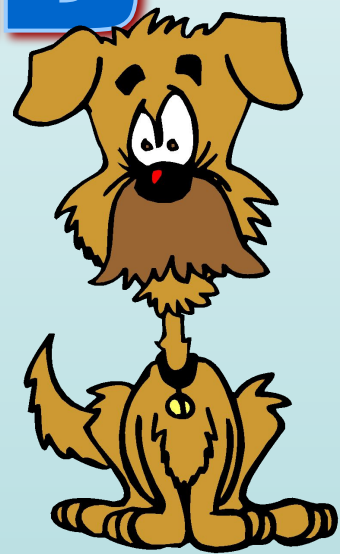

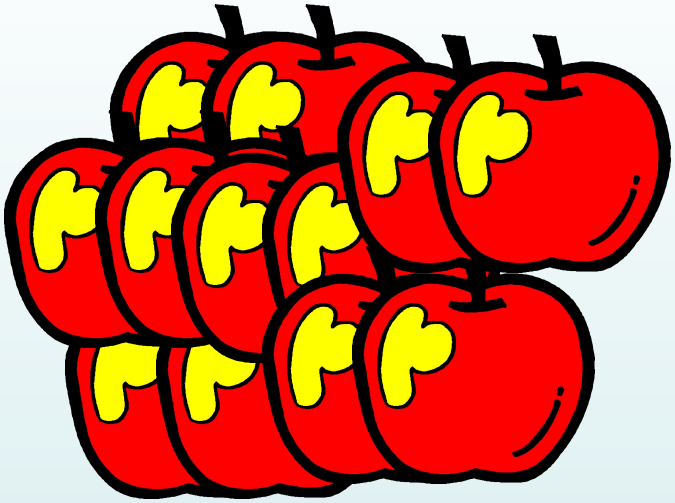

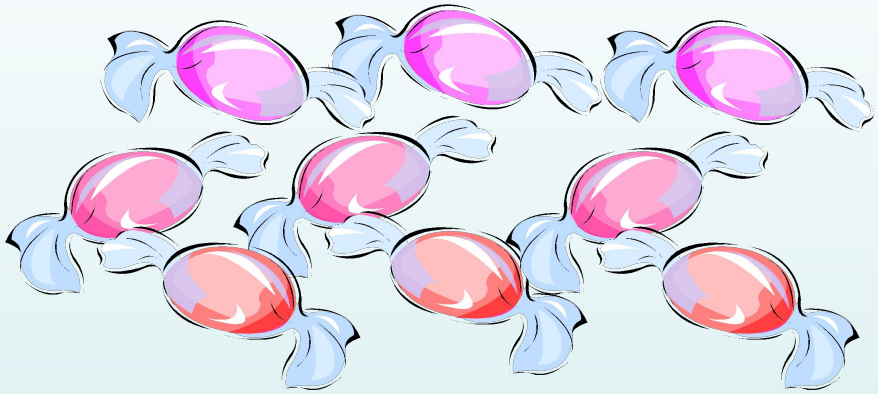

12

9

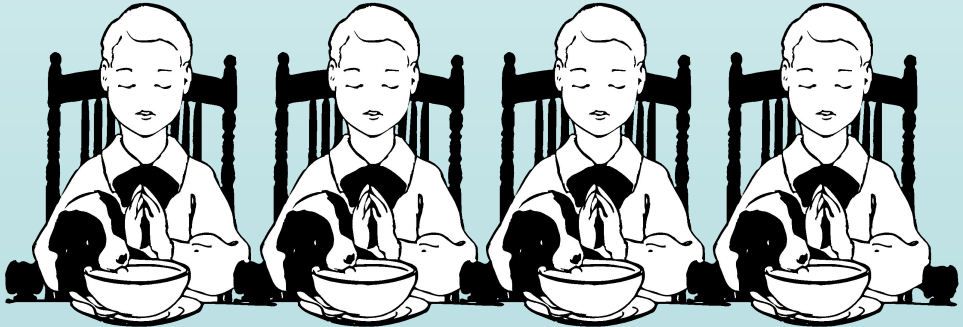

На какое <u>наибольшее</u> количество ребят можно разделить поровну 12 яблок и 9 конфет?

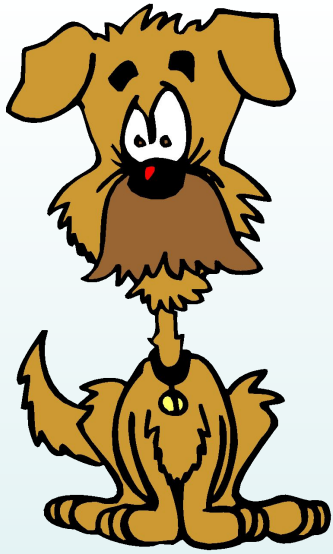

12	2
6	2
3	3
1	

9	3
3	3
1	

НОД (9,12)=3

Нахождение наибольшего общего делителя:

1. Разложить числа на простые множители.
2. Найти одинаковые множители . У одного из чисел взять их в кружок.
3. Найти произведение тех множителей, которые взяли в кружок.

НОД (36,48)= ?

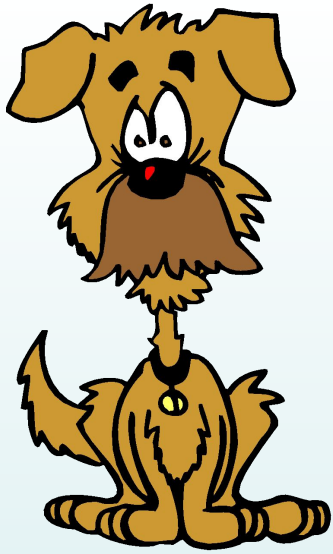

36	2
18	2
9	3
3	3
1	

48	2
24	2
12	2
6	2
3	3
1	

НОД (36,48)= $2 \cdot 2 \cdot 3$ 12

НОД (9, 18) = 9

НОД (10, 7) = 1

НОД (15,20) = 5

НОД (35,14)= 7

НОД (24,60)= 12

№ 148
№ 152

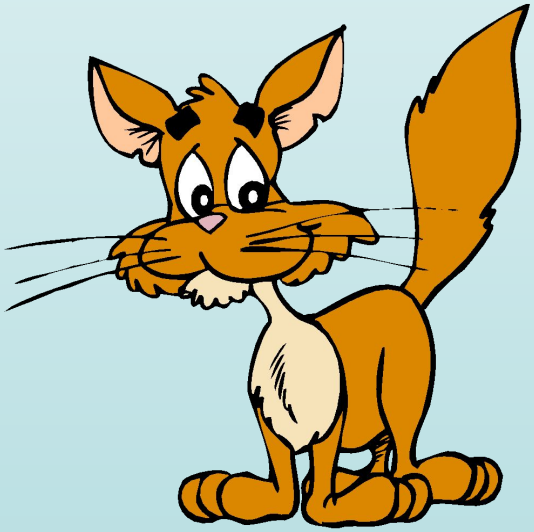

Числа правят миром.

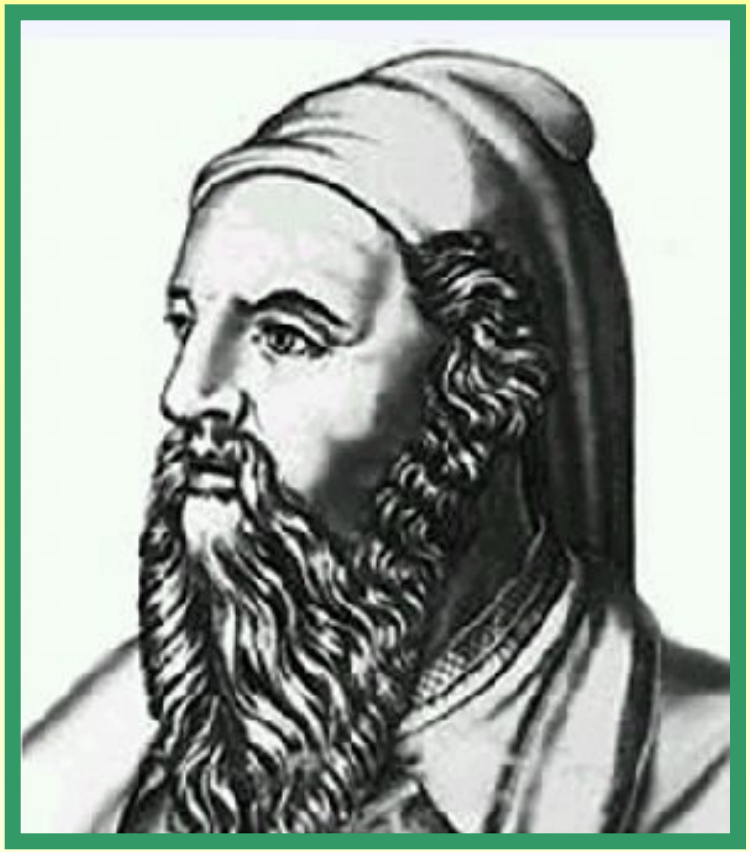

ПИФАГОР

V век до н.э.

Взаимно простые числа

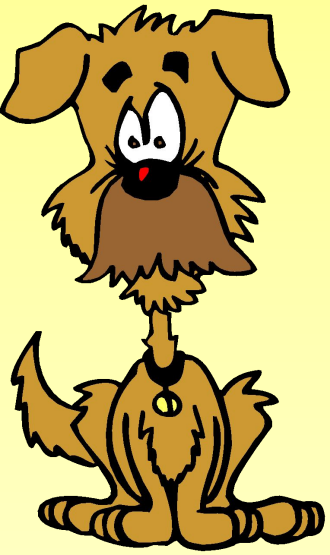

Проверяем:

№ 146

НОД (18, 60) = **6**

НОД (72, 96, 120) = **24**

НОД (35, 88) = **1**

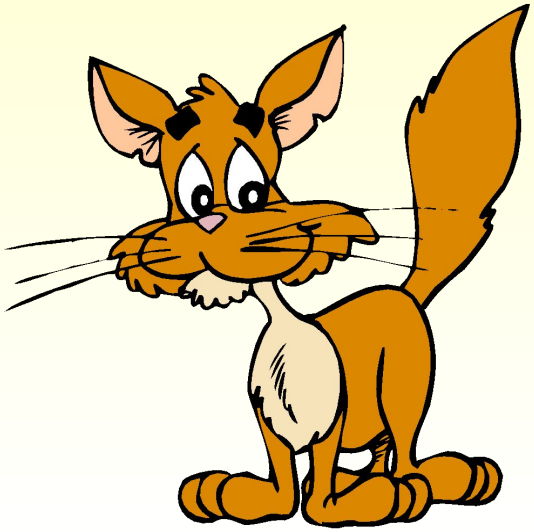

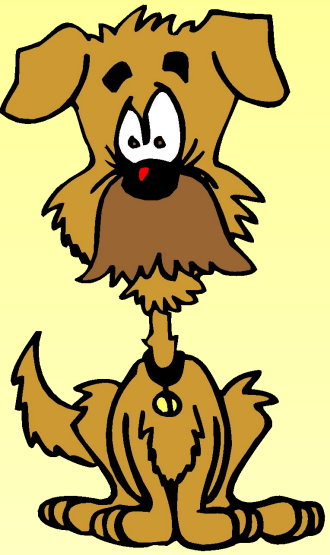

Самостоятельно:

НОД (7, 21) = 7

НОД (25, 9) = 1

НОД (8, 12) = 4

НОД (15, 40)= 5

НОД (7, 11)= 1

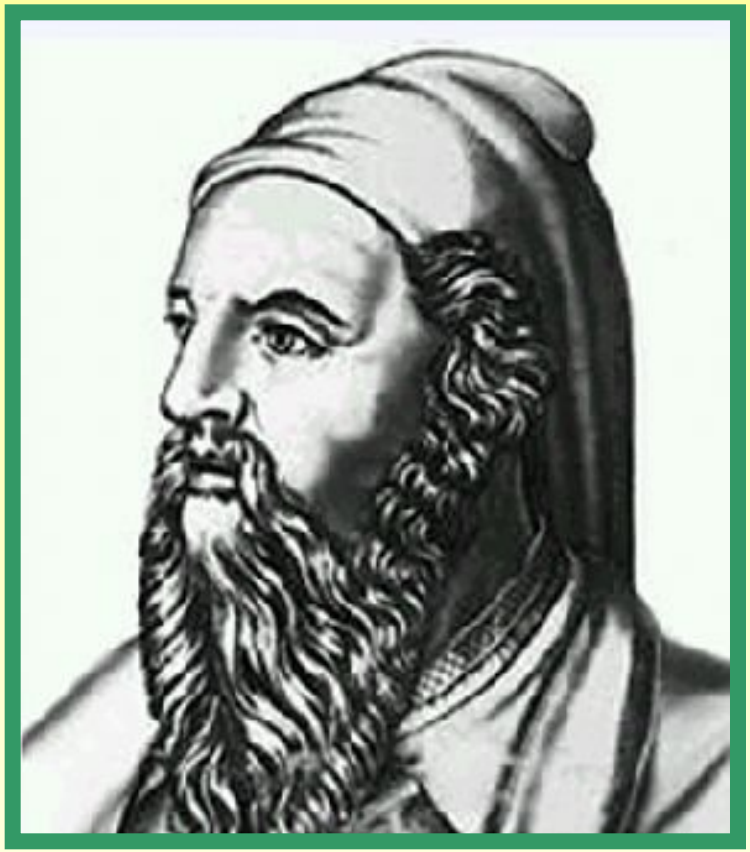

Историческая минутка.

№ 152

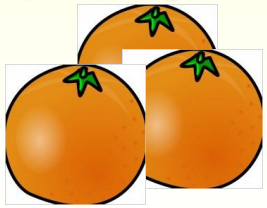

Ребята получили на новогодней ёлке одинаковые подарки. Во всех подарках вместе было 123 апельсина и 82 яблока. Сколько ребят присутствовало на ёлке? Сколько апельсинов и сколько яблок было в каждом подарке?

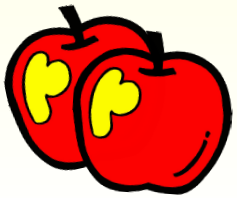

$$\begin{array}{r|l} 123 & 3 \\ 41 & \underline{41} \\ 1 & \end{array} \qquad \begin{array}{r|l} 82 & 2 \\ 41 & \underline{41} \\ 1 & \end{array}$$

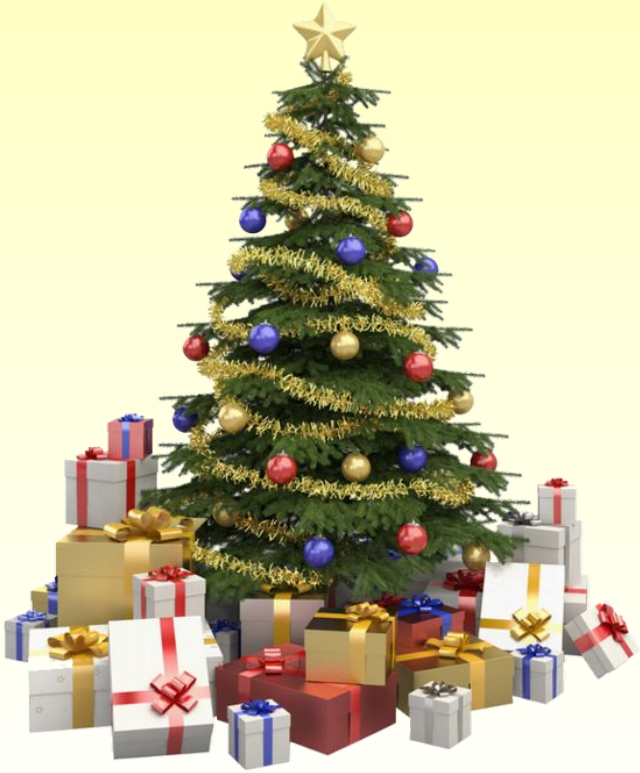

НОД (123, 82) = 41

№ 149

Проверяем:

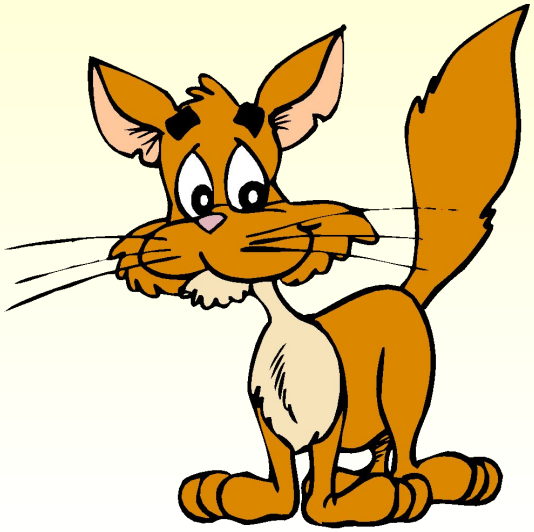

НОД (35, 40) = 5

НОД (77, 20) = 1

НОД (10, 30, 41) = 1

НОД (231, 280)= 7

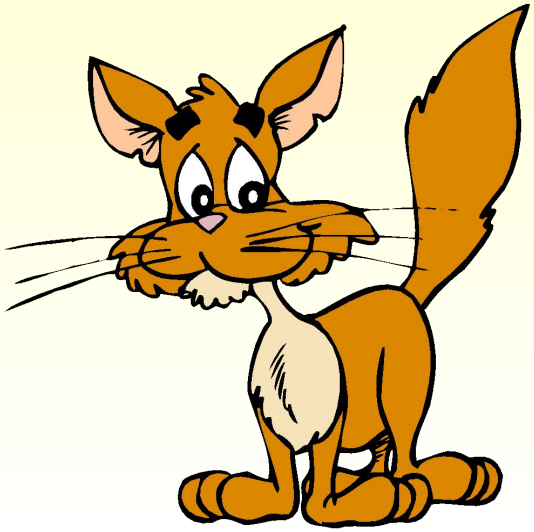

Находим: **Проверяем:**

НОД (18, 14, 6) = **2**

НОД (26, 15, 9) = **1**

НОД (12, 24, 48) = **12**

НОД (30, 50, 70)= **10**

№ 153

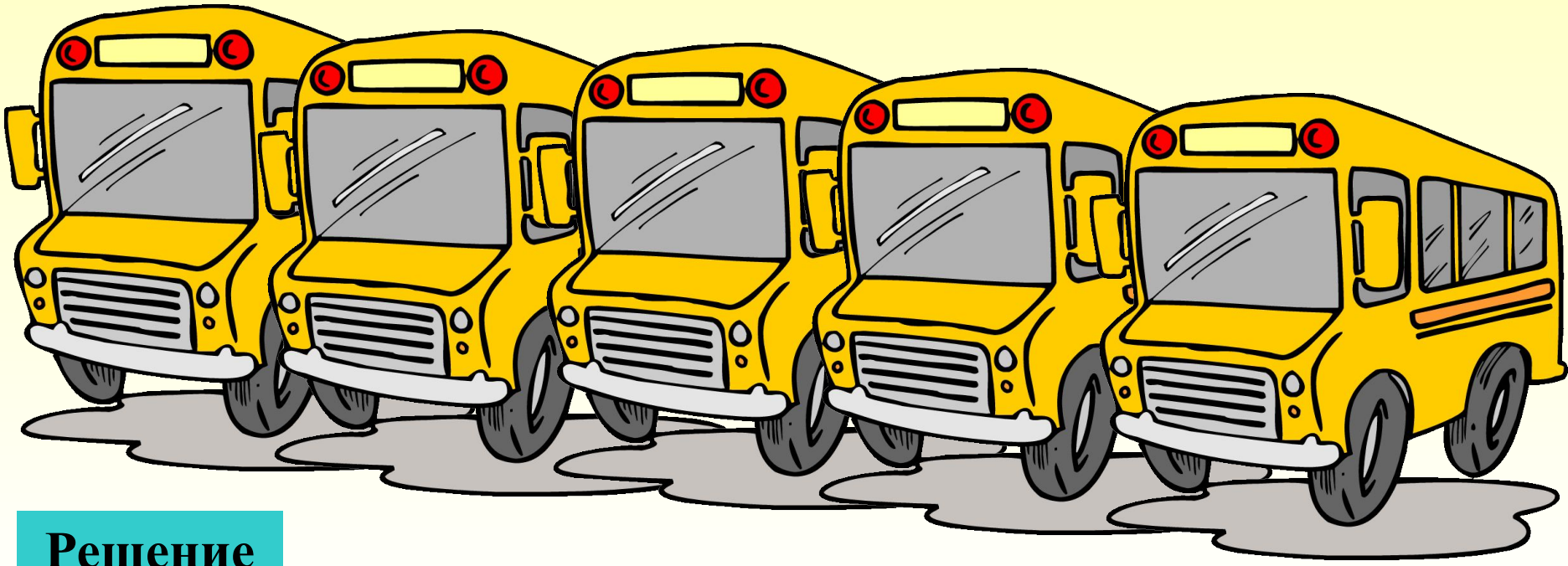

Для поездки за город было выделено несколько автобусов с одинаковым количеством мест в каждом. В лес поехали 424 человека, а на озеро – 277 человек. Все места в автобусах были заняты, и ни одного человека в автобусе не осталось без места. Сколько автобусов было выделено и сколько пассажиров было в каждом автобусе?

Решение

424	2
212	2
106	2
53	53
1	

477	3
159	3
53	53
1	

1. НОД (424, 477) = 53
2. 424 : 53 = 8
3. 477 : 53 = 9
4. 8 + 9 = 17

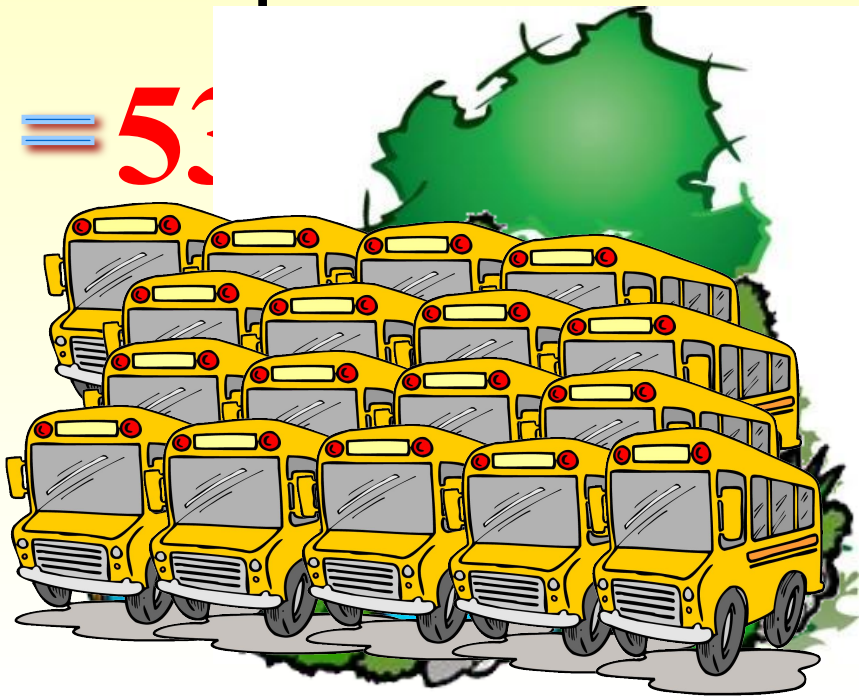

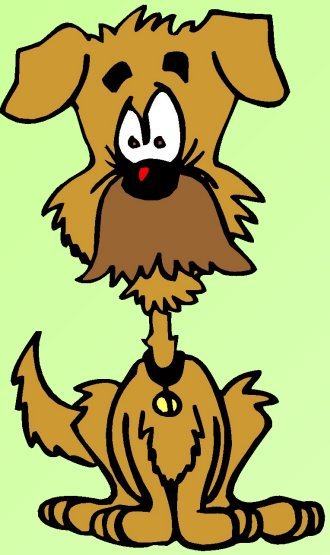

"Я самый внимательный"

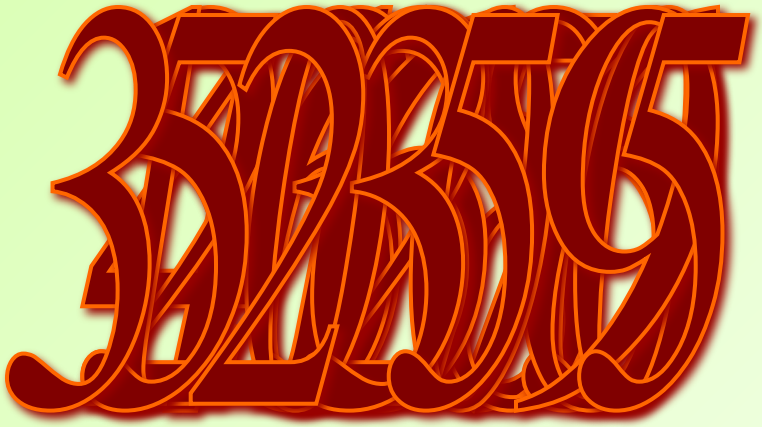

- Хлопните в ладоши, если число кратно 2
- Запищите, если число кратно 5
- Топайте ногами, если число кратно 10

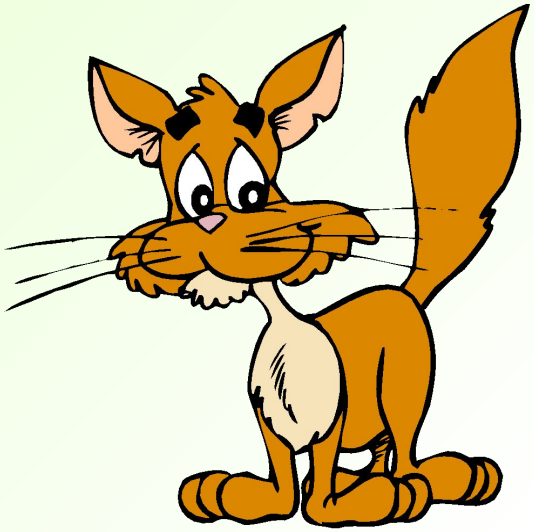

Что больше, произведение или сумма чисел:

0, 1, 2, 3, 4, 5, 6, 7, 8, 9

$$0 \cdot 1 \cdot 2 \cdot 3 \cdot 4 \cdot 5 \cdot 6 \cdot 7 \cdot 8 \cdot 9$$

$$0 < 45$$

$$0 + 1 + 2 + 3 + 4 + 5 + 6 + 7 + 8 + 9$$

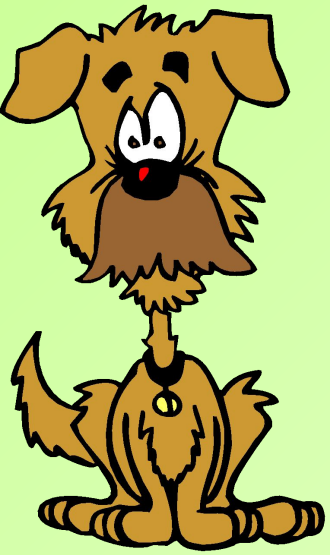

Назовите четырёхзначное число, записанное с помощью цифр:

1, 5, 7, 8

- **кратное 2** : **1578 7518 5178 …**

- **кратное 5** : **1785 7185 8175 …**

- **кратное 3** : **1578 5718 7815 …**

Наименьшее Общее Кратное

НОК

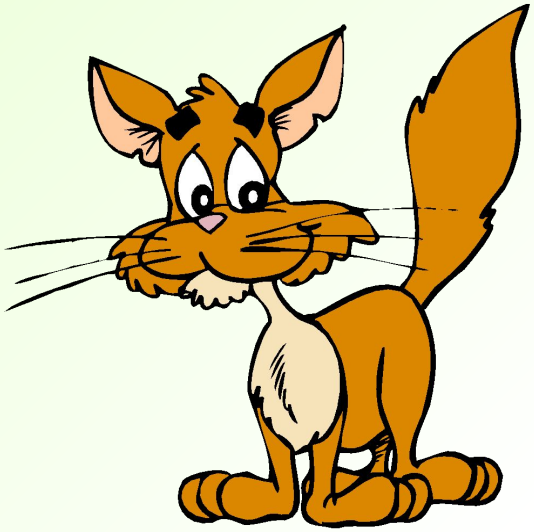

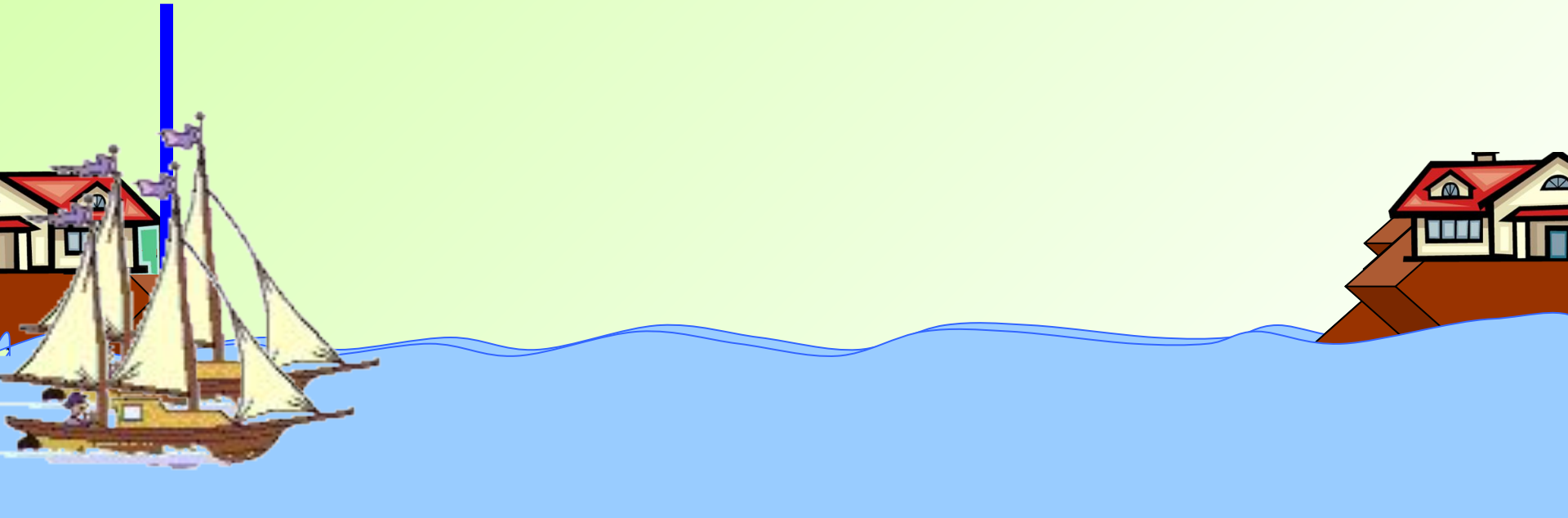

Задача. От одной пристани до другой ходят два катера. Начинают работу одновременно в 8 ч утра. Первый катер на рейс туда и обратно тратит 2 часа, а второй – 3 часа. Через какое наименьшее время оба катера окажутся на первой пристани и сколько рейсов за это время сделает каждый катер?

Решение

1

- кратные 2 : 2, 4, 6, 8, 10, 12, 14, 16, 18…

- кратные 3 : 3, 6, 9, 12, 15, 18, 21…

Наименьшее кратное: 6

Через 6 часов после начала работы два катера одновременно окажутся на первой пристани

2 6 : 2 = 3 (рейса) - 1 катер

3 6 : 3 = 2 (рейса) - 2 катер

НОК (6, 9) = ?

$6 = 2 \cdot 3$

$9 = \cancel{3} \cdot 3$

НОК (6, 9) = $2 \cdot 3 \cdot 3$

= 18

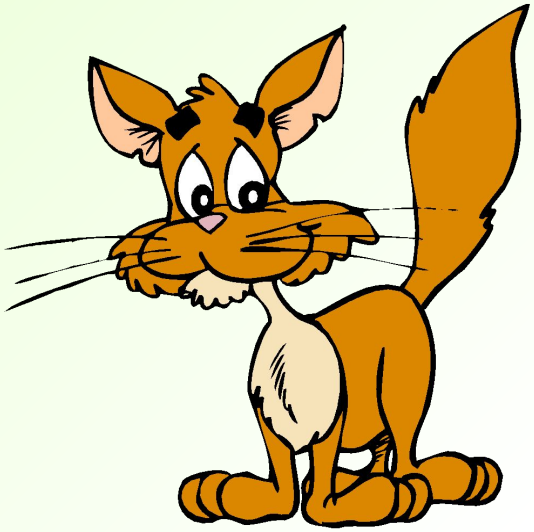

Нахождение наменьшего общего кратного:

1. Разложить числа на простые множители.
2. Выписать множители, входящие в разложение одного из чисел.
3. Добавить к ним недостающие множители из разложений других чисел.
4. Найти произведение получившихся множителей.

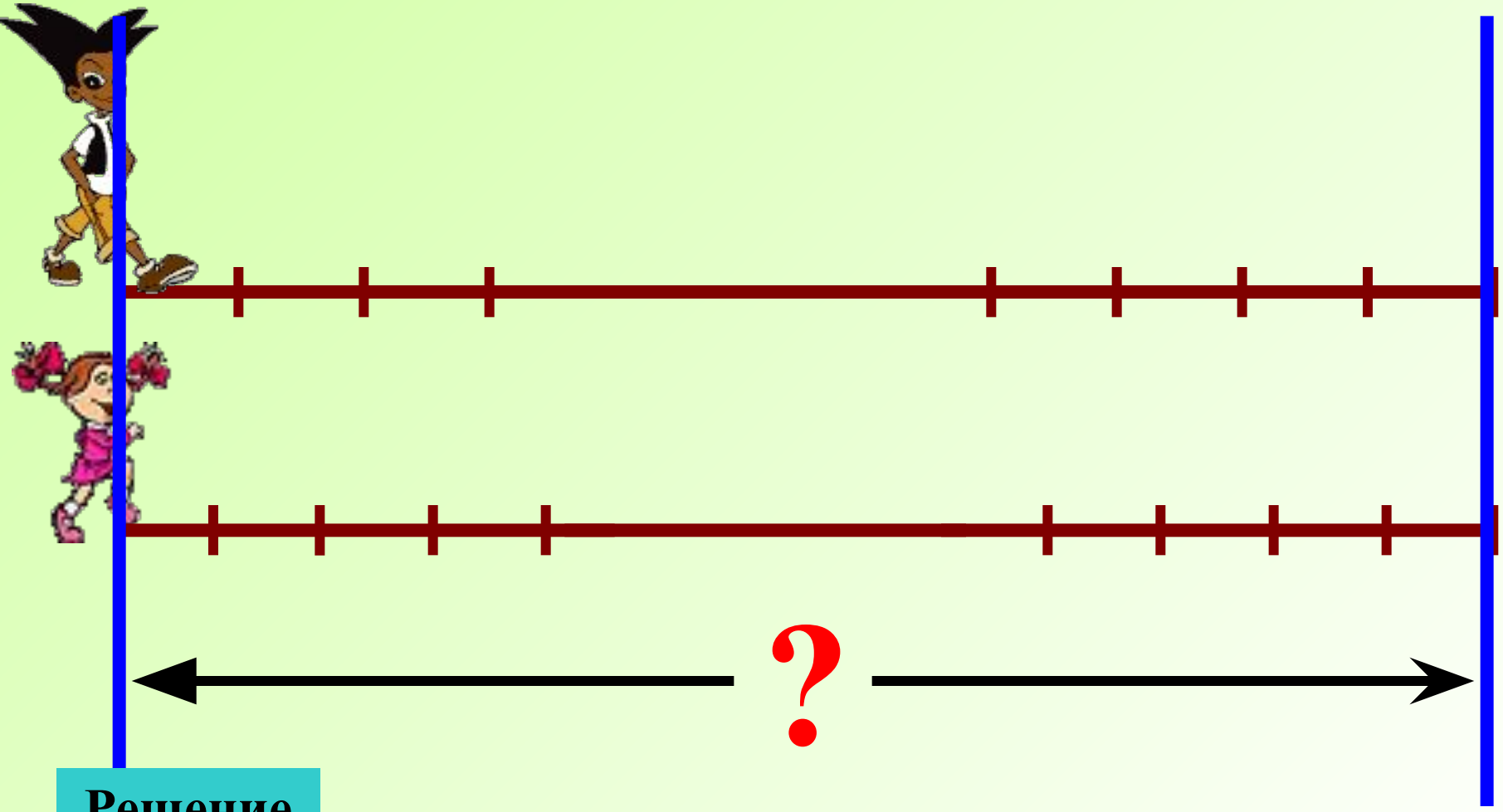

Задача. **Шаг Володи 75 см, а шаг Кати 60 см. На каком наименьшем расстоянии они сделают по целому числу шагов?**

Решение

НОК (60,75) = ?

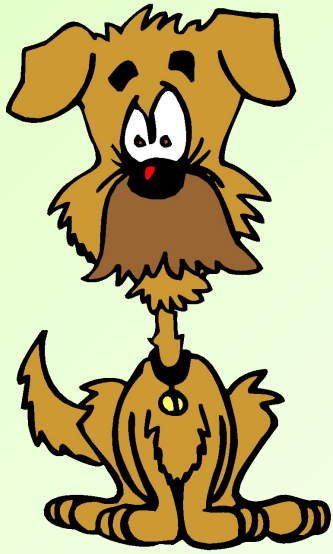

60	2
30	2
15	3
5	5
1	

75	~~3~~
25	~~5~~
5	5
1	

НОК (60,75) = 2 · 2 · 3 · 5 · 5 = 300 (см)

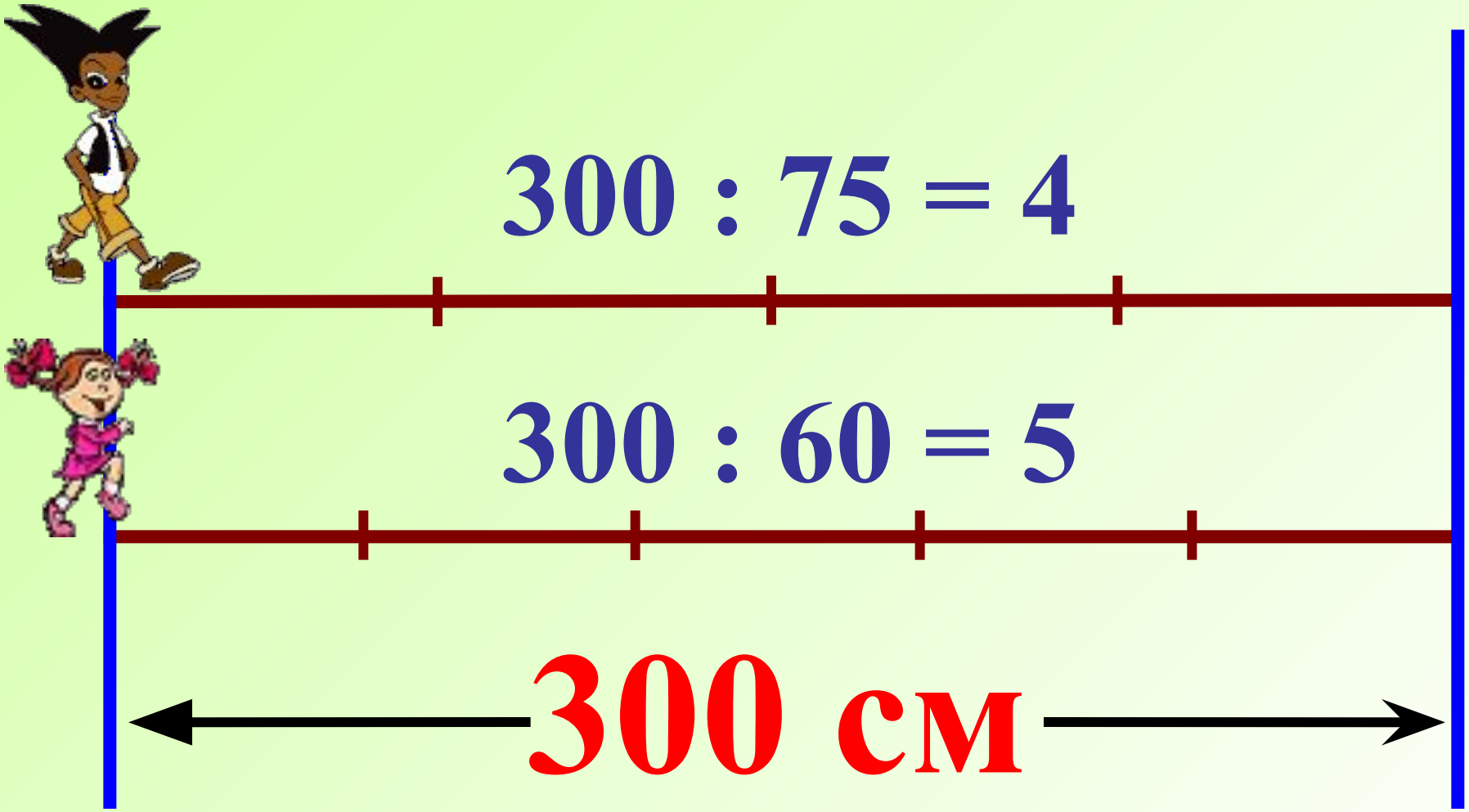
300 : 75 = 4
300 : 60 = 5
300 см

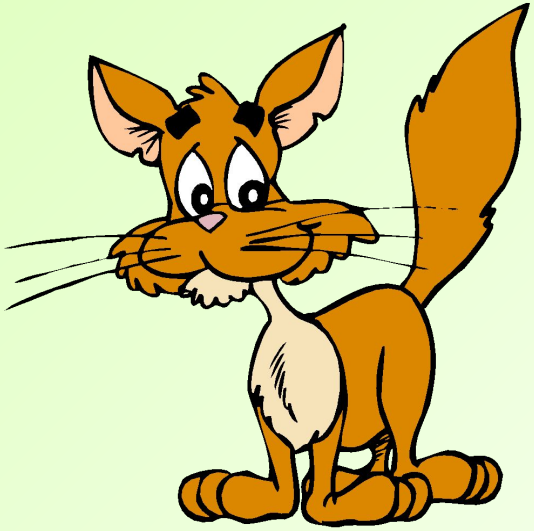

НОК (35, 12) = ?

35 = 5 ·

12 = 2 · 2 ·

НОК (35, 12) = 12 · 35 = 420

НОК (45,180) = ?

45 = 3 · 3 ·

180 = 2 · 2 · 3 · 3 · 5

НОК (45,180) = 180

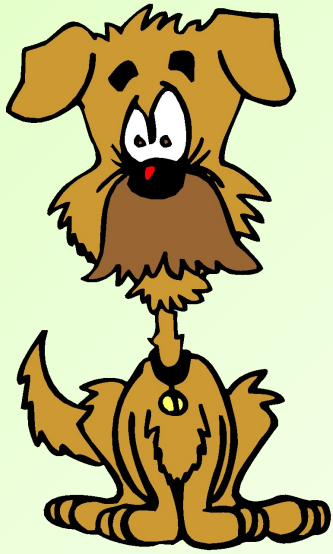

НОК (72, 99) = ?

72 = 2 · 2 · 2 · 3 ·

99 = 3 · 3 ·

НОК (72, 99) = 99 · 2 · 2 · = 792

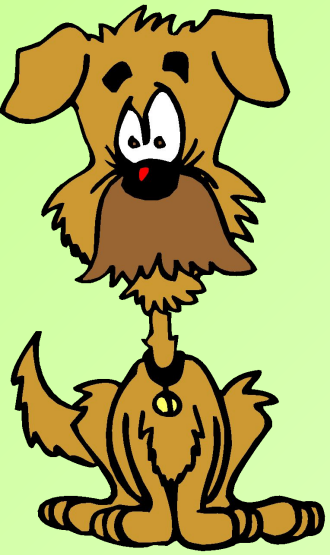

НОК (210,350) = ?

210 = 2 · 3 · 5 ·

350 = 2 · 5 · 5 ·

НОК (45,180) = 350 · = 1050

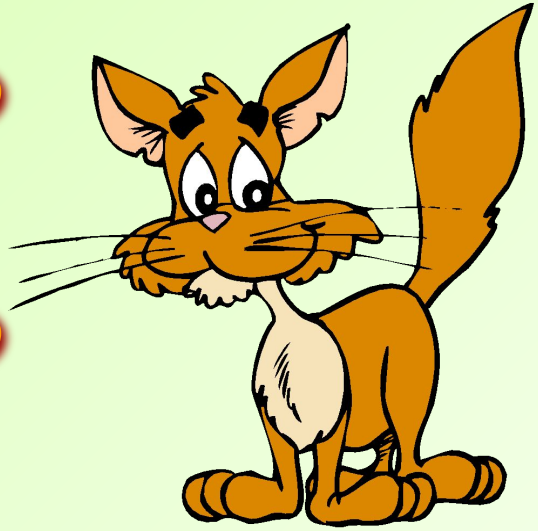

НОД (9, 12) = ?

НОК (9, 12) = ?

9 = 3 · 3

12 = 2 · 2 · 3

НОД (9, 12) = 3

НОК (9, 12) = 36

9 · 12 = 108

3 · 36

Реши самостоятельно:

1. Напишите все делители числа

24 45

2. Найдите наибольший общий делитель чисел

75 и 45 12 и 24

3. Найдите наименьшее общее кратное чисел

30 и 40 20 и 70

Проверь себя:

24: 1, 2, 3, 4, 6, 8, 12, 24

НОД (75,45)=3 · 5=15

НОК (30,40)=
=2 · 2 · 2 · 3 · 5=120

45: 1, 3, 5, 9, 15, 45

НОД (12,24)=2 · 2 · 3=12

НОК (20,70)=
=2 · 2 · 5 · 7=140

В.В.Выговская «Поурочные разработки по математике» 6 класс – М.; ВАКО, 2009. – 544с. – (В помощь школьному учителю)

Виленкин Н.Я. Математика. 6 класс: учеб. для общеобразоват.учреждений / Н.Я.Виленкин, В.И.Жохов, А.С.Чесноков,С.И.Шварцбурд – 30-е изд., стер. – М.: Мнемозина, 2013. –288 с.:ил.

Зиннатуллина Светлана Александровна. Презентация «Делители. НОД. НОК.»
http://infoteka.intergu.ru/query/about.asp?id=13138&r=735389354490894553027635#

Конфеты:
http://s014.radikal.ru/i328/1012/6c/f40ce93c2fff.jpg

Подарки:
http://images.vector-images.com/clipart/xl/170/valentines_prg37.jpg

Новогодняя ёлка:
http://img-fotki.yandex.ru/get/5818/132373940.2d1/0_6e30b_be1b2a70_XL

Пифагор:
http://konov-larisa.narod.ru/content01.jpg

Автобус:
http://www.johnston.k12.ia.us/schools/ElemLMC/images/bus1.gif

Лес:
http://www.sunhome.ru/UsersGallery/Cards/162/2164517.jpg

Озеро:
http://www.childrenswebmagazine.com/Images/pond.gif

Дети. Анимированные картинки

http://www.smayli.ru/smile/detia-311.html
http://www.smayli.ru/smile/detia-318.html

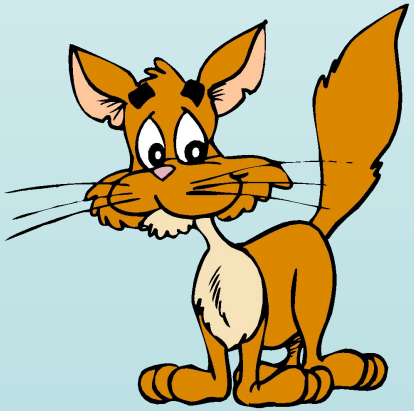