# Первые действия с числами

Лоретц Анна Васильевна, учитель начальных классов,
МОУ «СОШ №17», г. Краснотурьинск,
Свердловская область

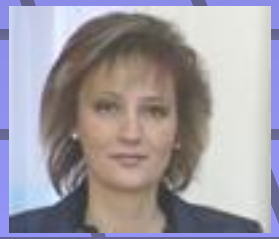

Prezentacii.com

| | |
|---|---|
| 7 - 2 | 6 +1 |
| 9 - 1 | 5 + 2 |
| 6 - 3 | 2 + 3 |
| 4 - 4 | 7 + 0 |
| 8 – 2 | 8 + 2 |
| 6 – 0 | 6 + 3 |
| 5 – 1 | 4 + 2 |
| 7 – 3 | 0 + 3 |
| 4 – 2 | 1 + 3 |
| 3 – 2 | 3 + 3 |
| 10 - 3 | 9 + 1 |

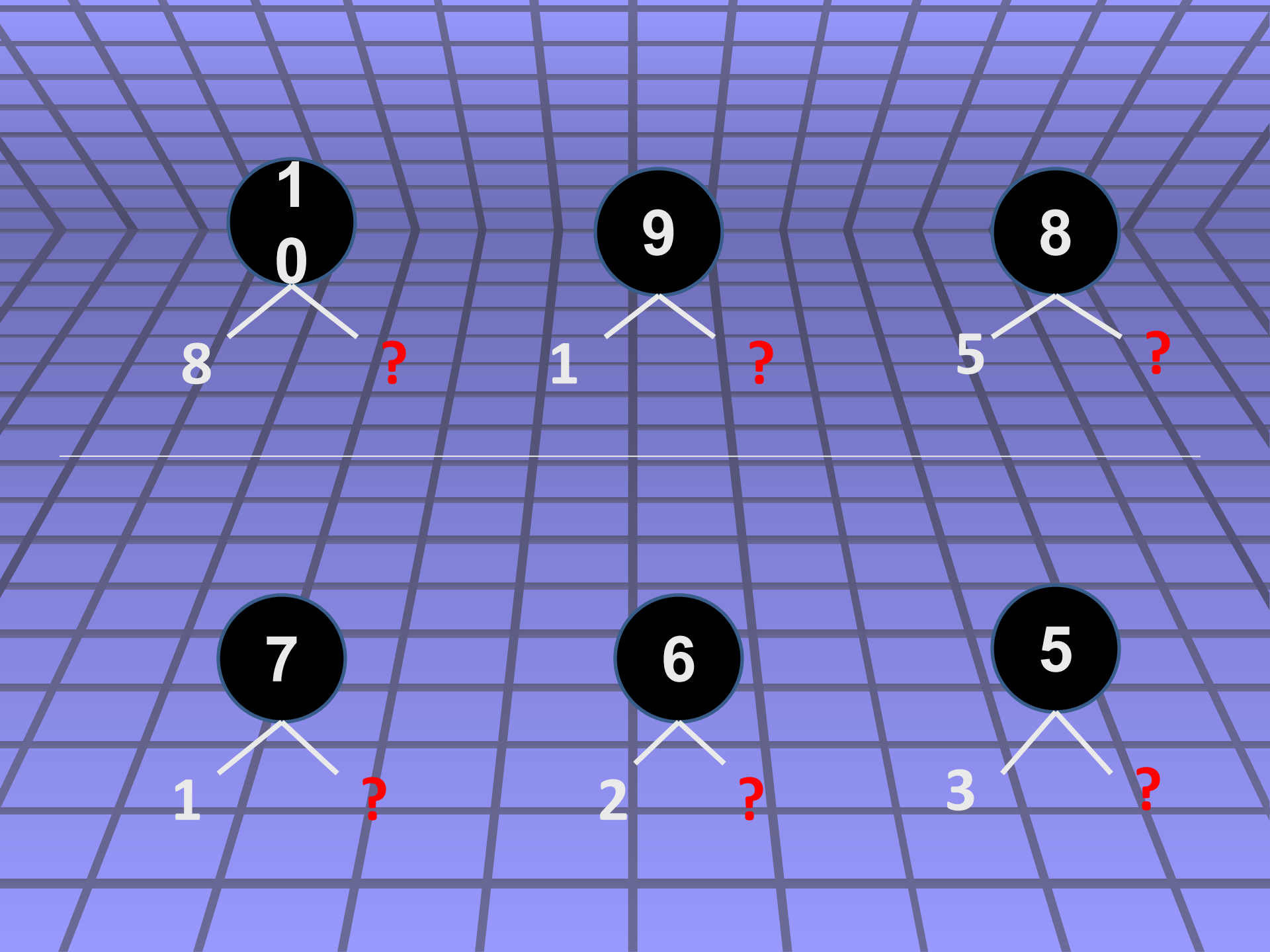
10
8
?
9
1
?
8
5
?
7
1
?
6
2
?
5
3
?

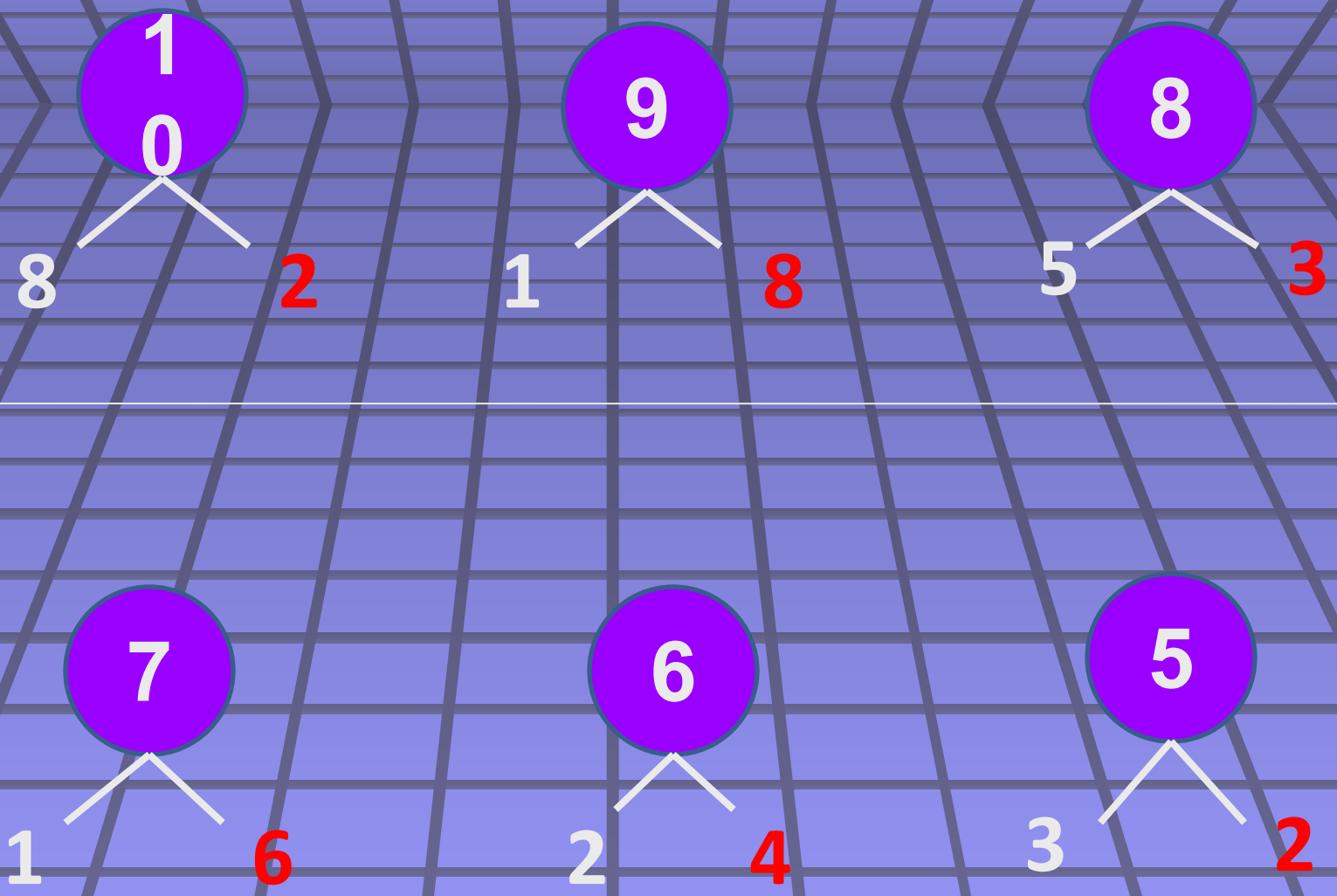
10
8
2
9
1
8
8
5
3
7
1
6
6
2
4
5
3
2

7+2= ?

- 1= ?

- 2= ?

+ 0= ?

6

# Путешествие в лес

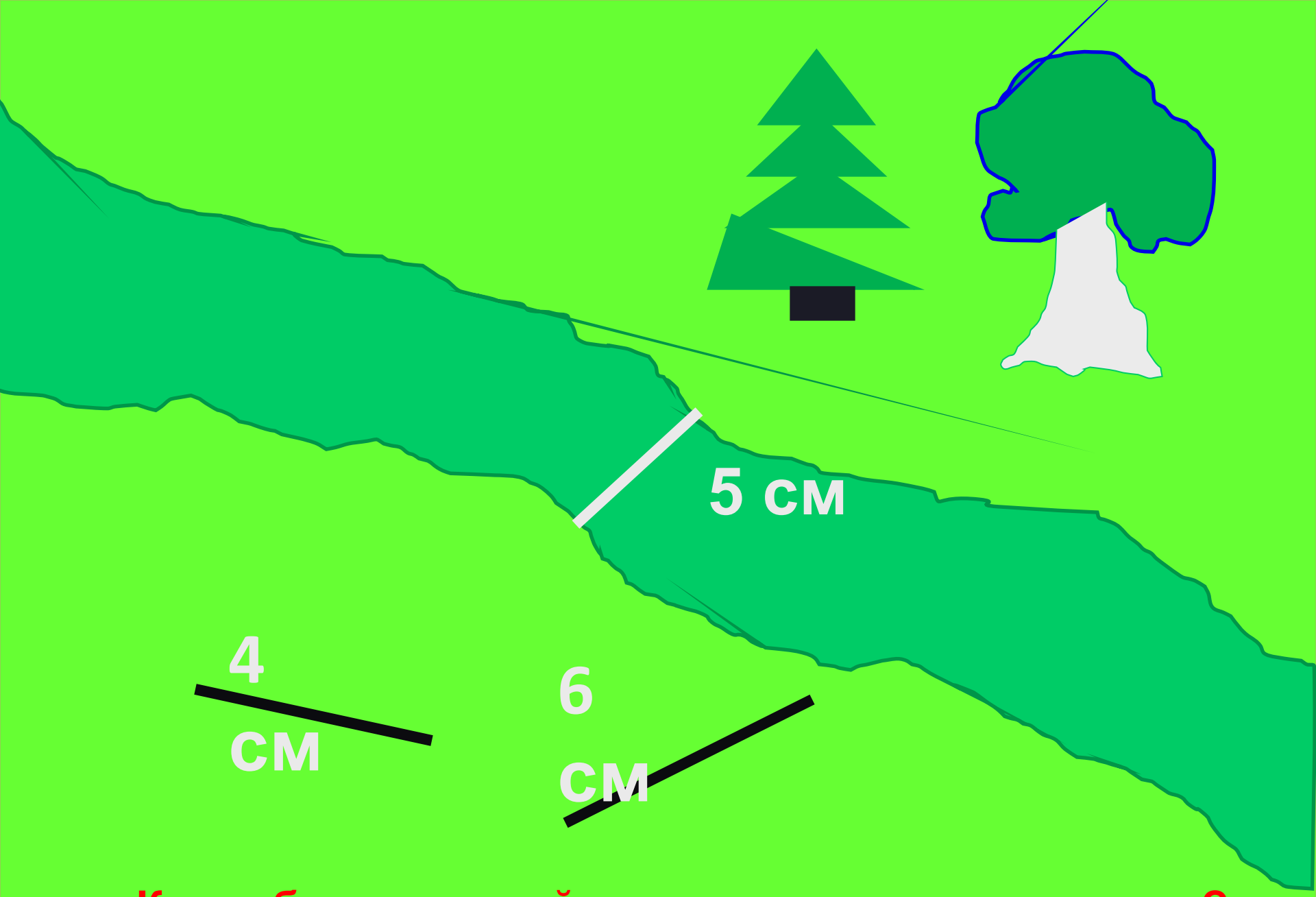


Какое бревно подойдет для мостика через речку?

# Реши задачу:

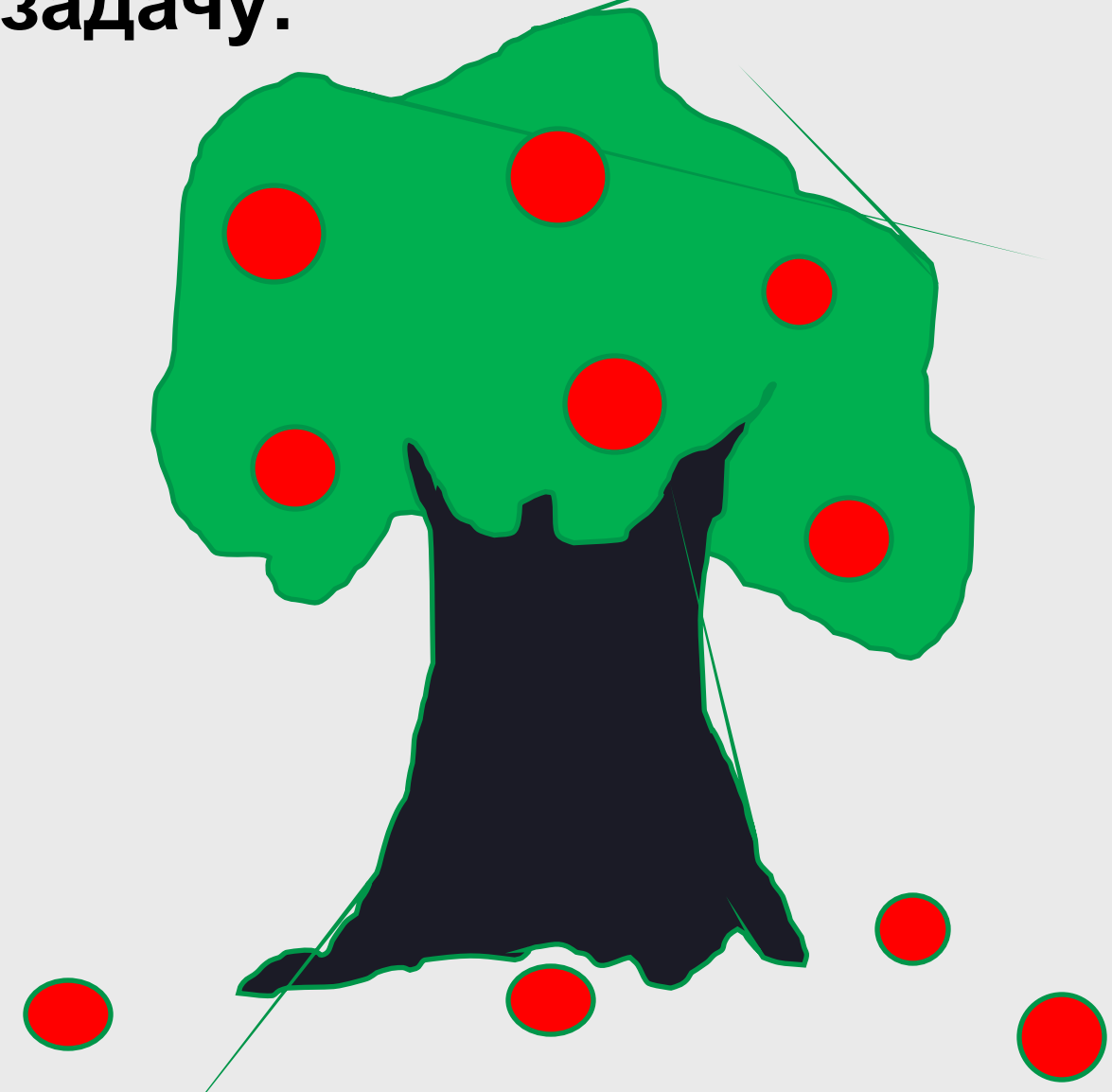

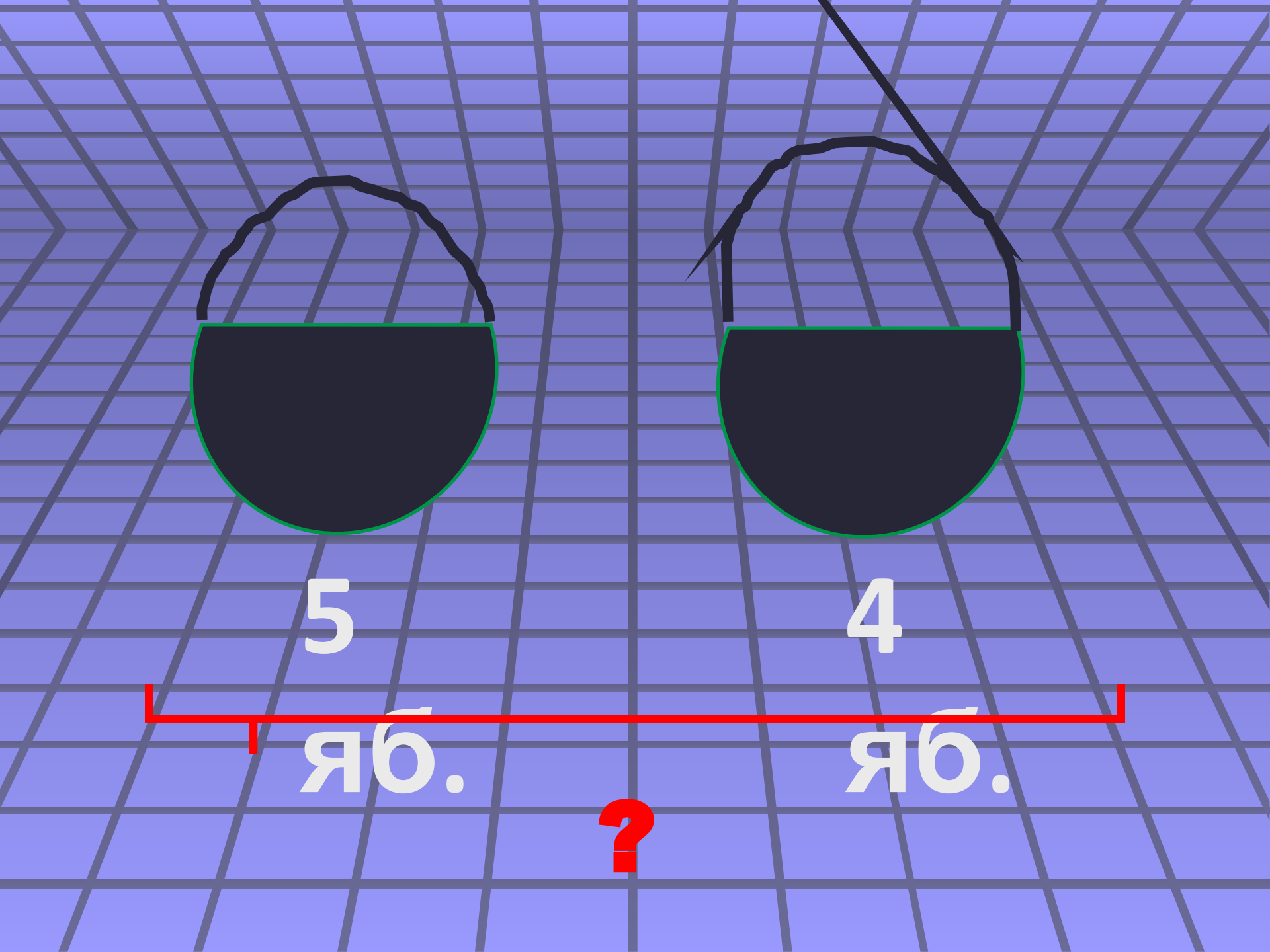

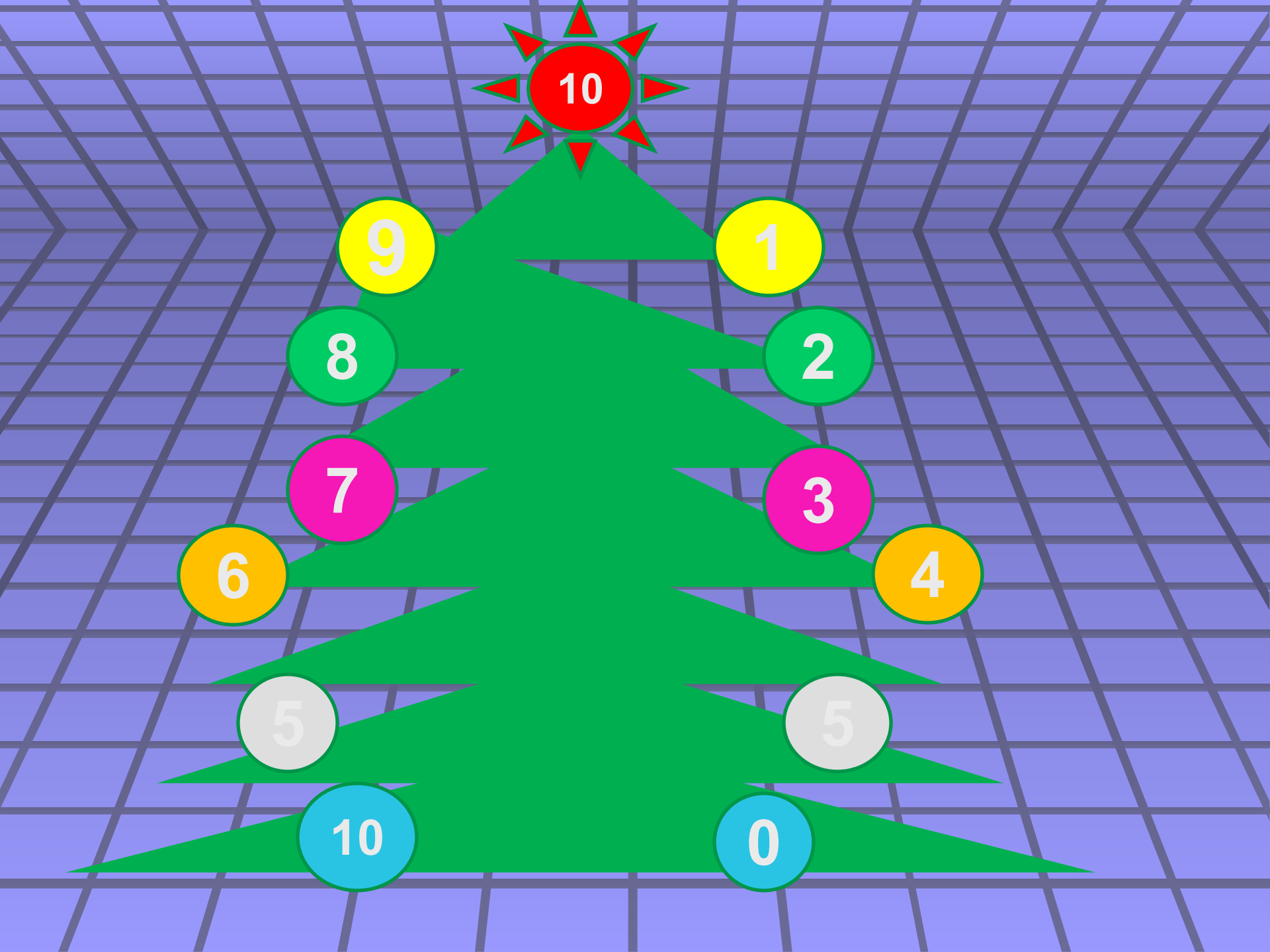

5
яб.
4
яб.
?

10
9
1
8
2
7
3
6
4
5
5
10
0

# Назови фигуры:

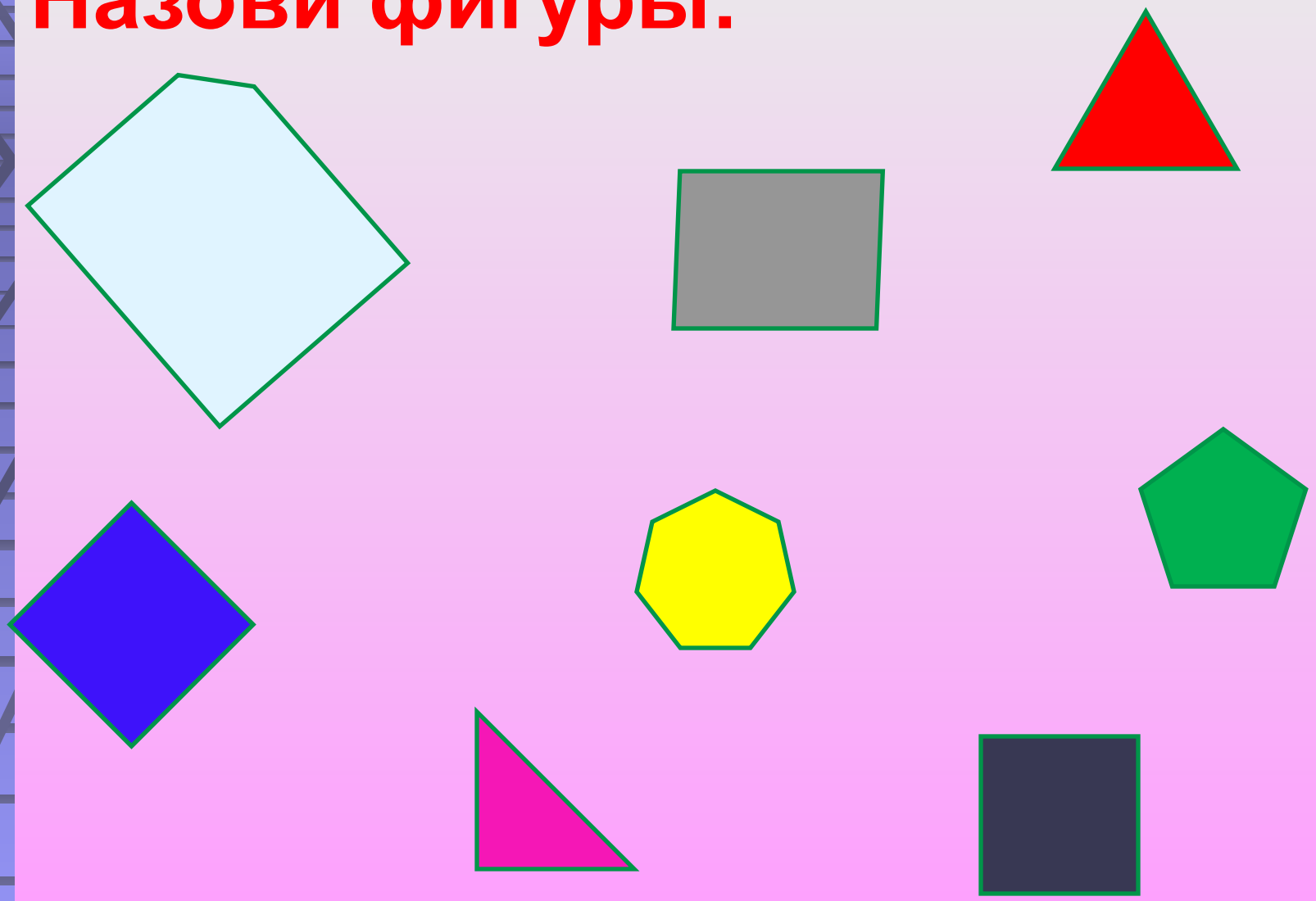

# СПАСИБО ЗА ВНИМАНИЕ!