Prezentacii.com

Урок алгебры в 9 классе

ПОСТРОЕНИЕ ГРАФИКА КВАДРАТИЧНОЙ ФУНКЦИИ

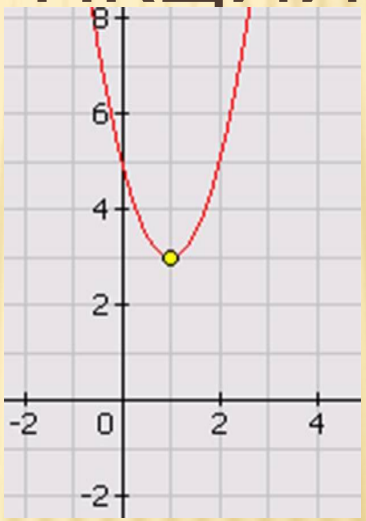

Учитель математики Двойнина Н.В.,
ФКОУ ВСОШ-2 УФСИН России по Белгородской

Повторим?

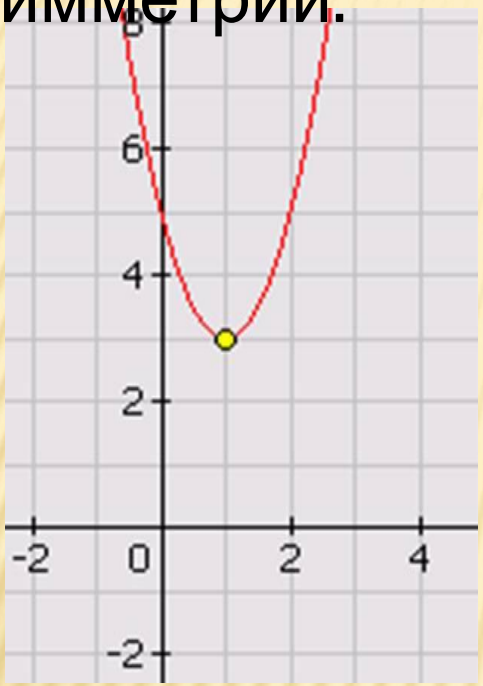

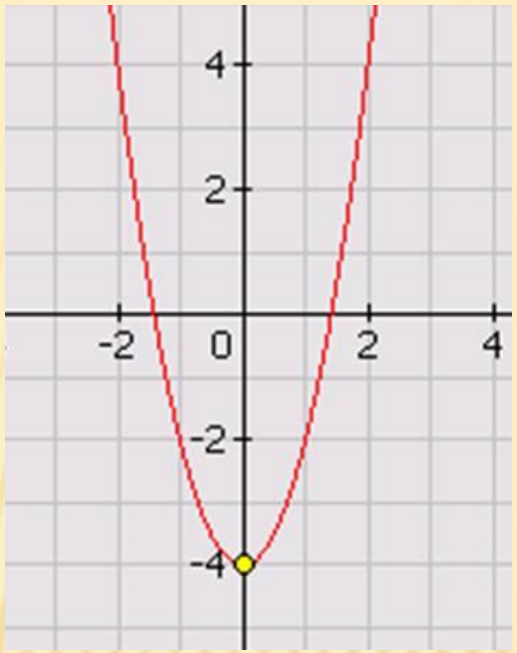

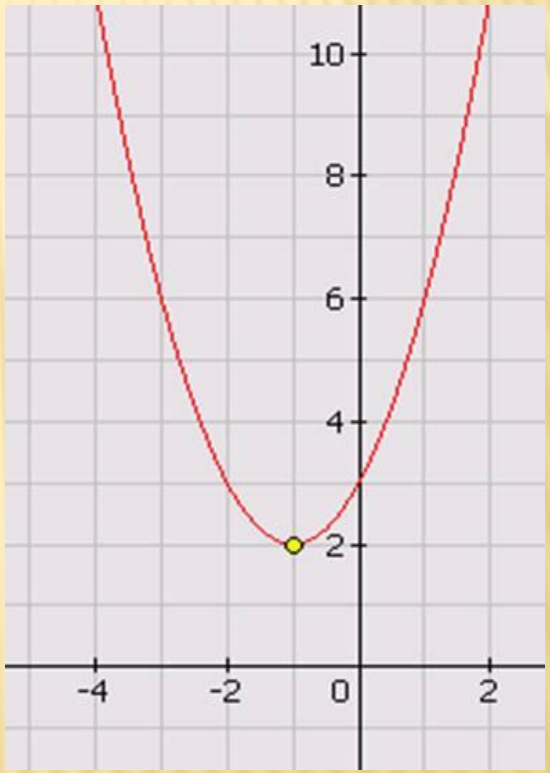

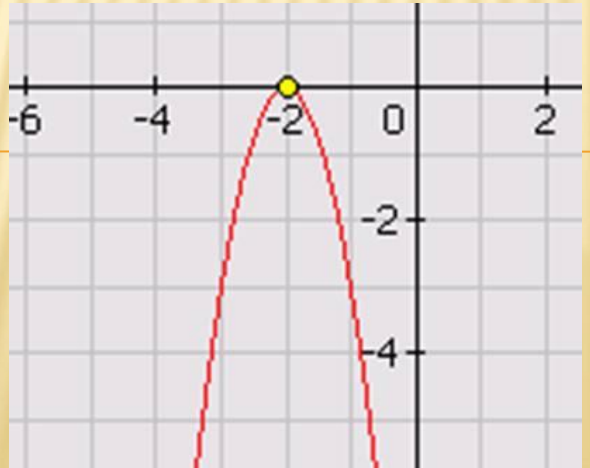

- Назовите координаты вершин парабол, ось симметрии.

Сформулируйте правила построения графиков функций $y=ax^2 + n$, $y=a(x-m)^2$, $y=a(x-m)^2 + n$.

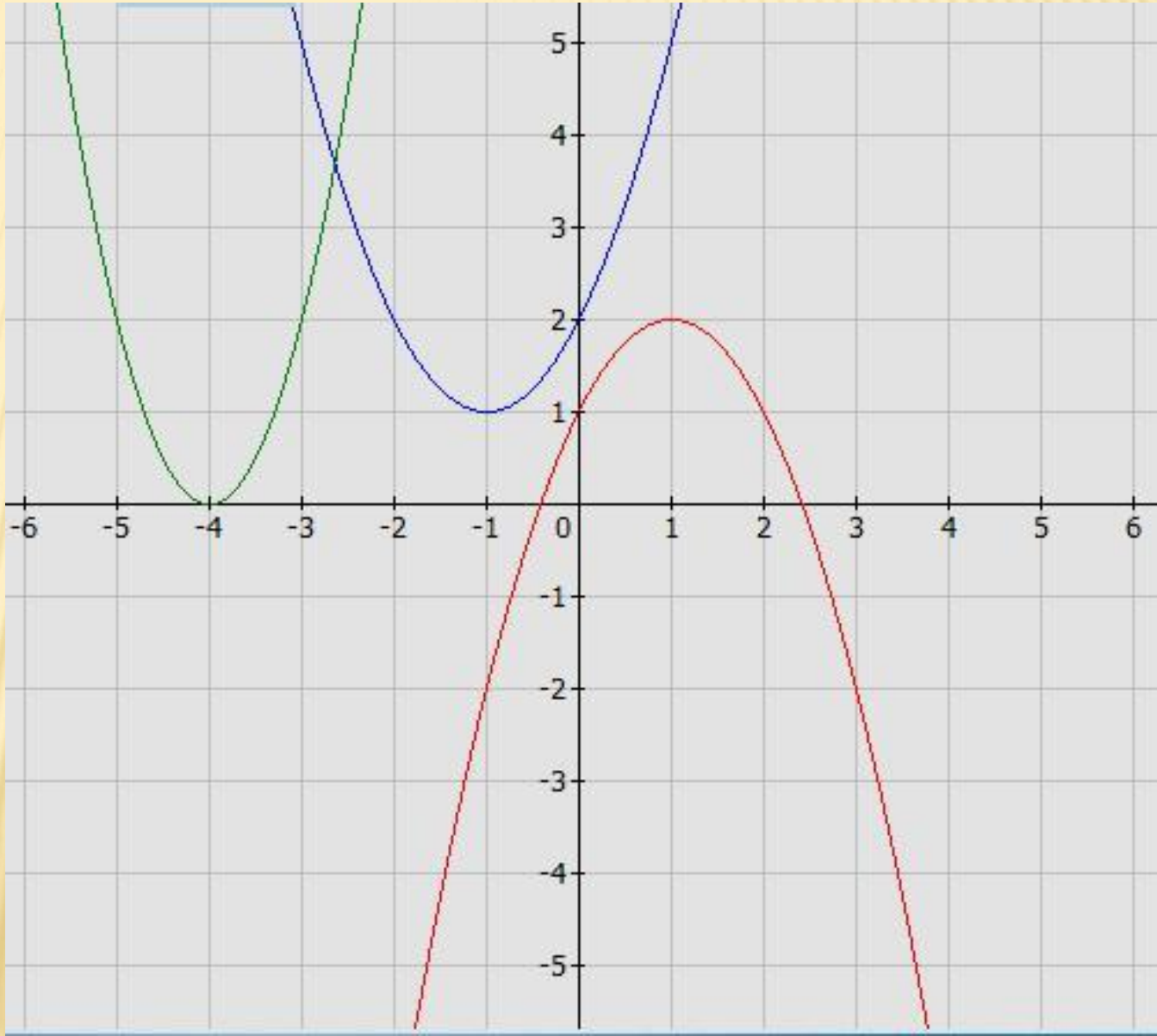

- С помощью каких преобразо-ваний получили графики?

Установите соответствие

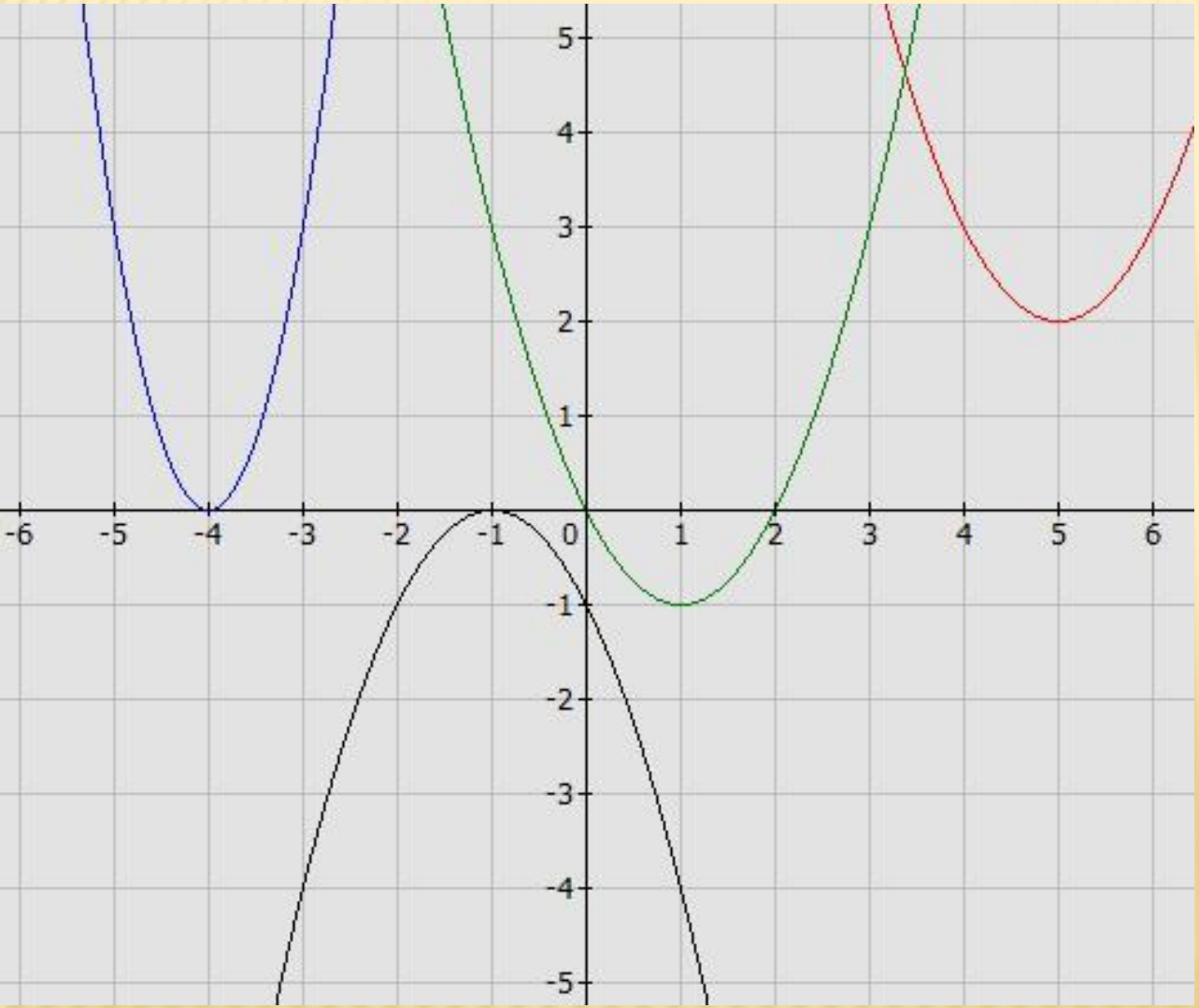

$y = (x-5)^2 + 2$

$y = 2(x+4)^2$

$y = (x-1)^2 - 1$

$y = -(x+1)^2$

САМОСТОЯТЕЛЬНАЯ РАБОТА!

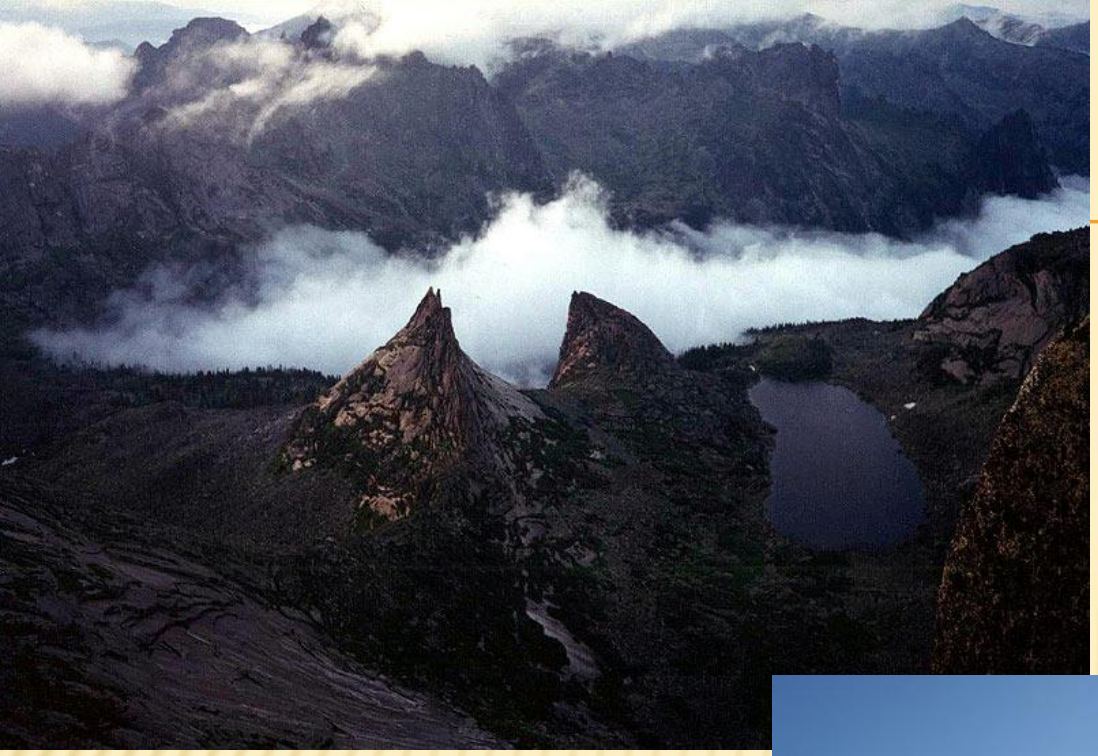

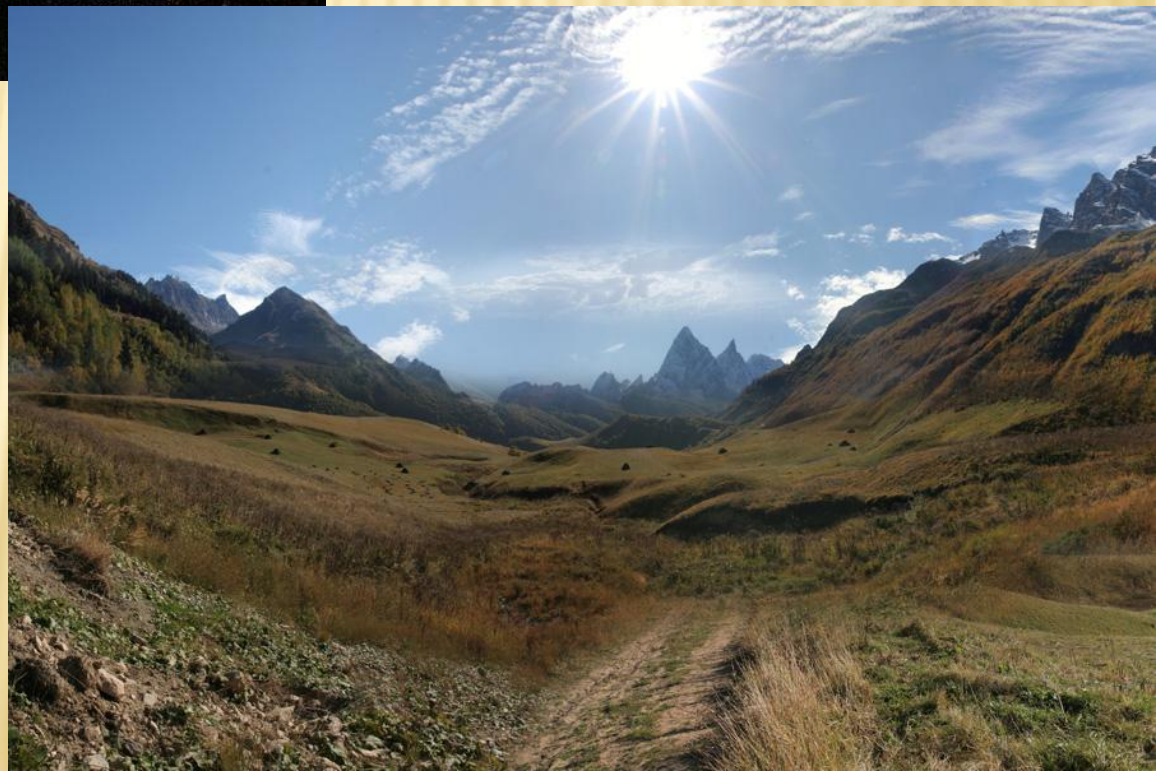

М О Л О Д Е Ц

ПАДЕНИЕ БАСКЕТБОЛЬНОГО МЯЧА

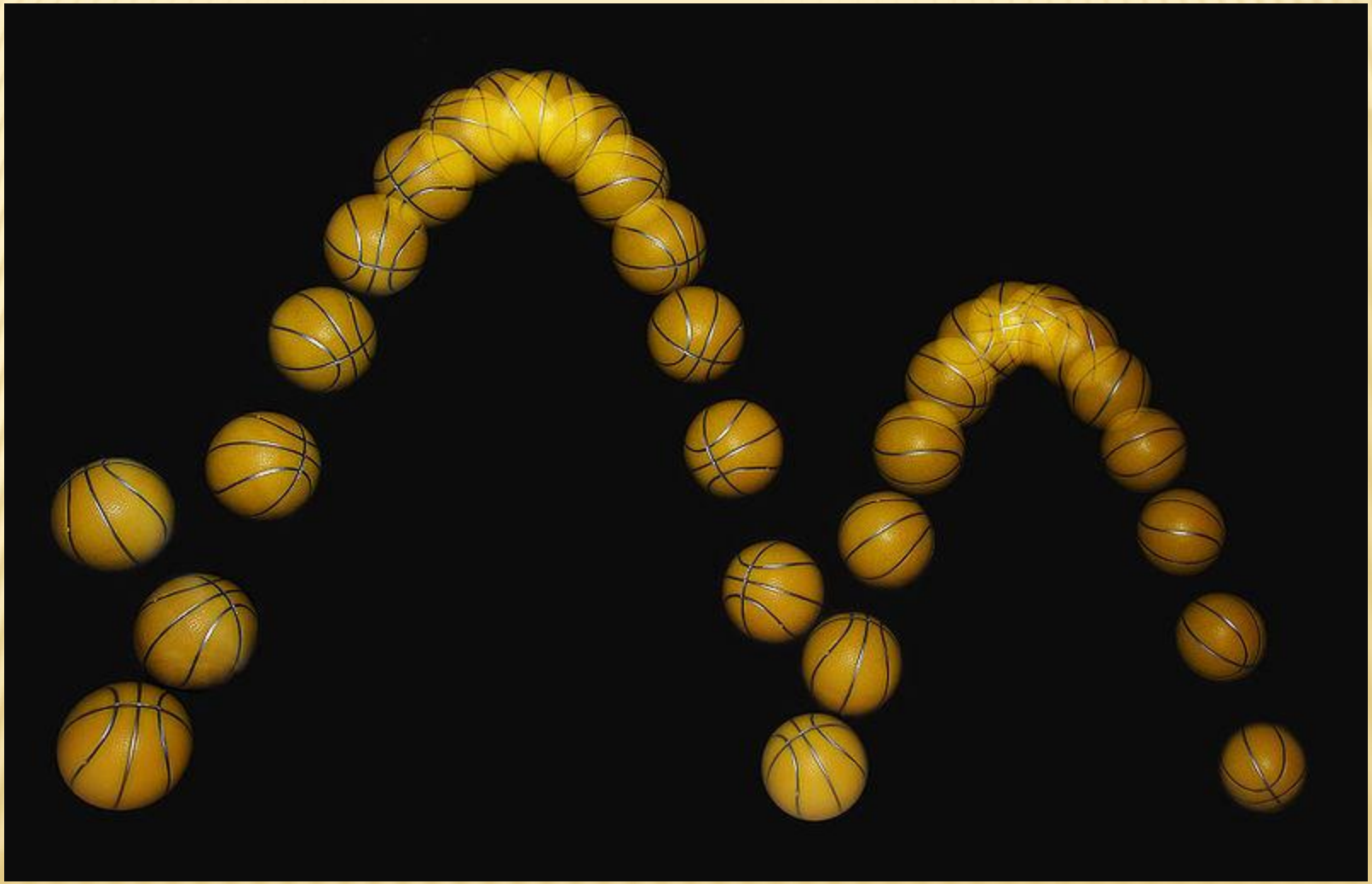

ПАРАБОЛИЧЕСКИЙ ФОНТАН

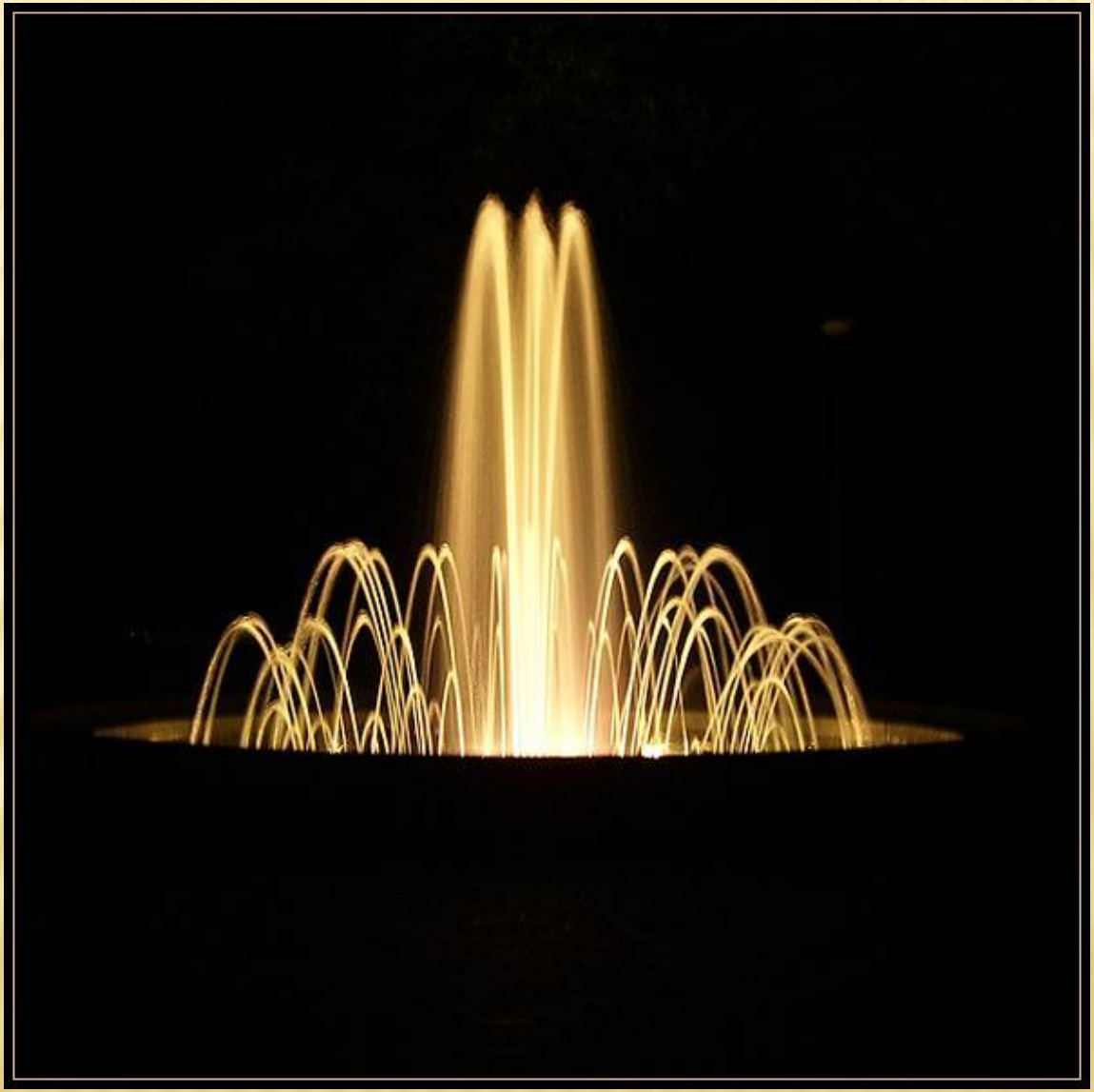

БИБЛИОТЕКА С КРЫШЕЙ В ФОРМЕ ПАРАБОЛЫ В НОРВЕГИИ

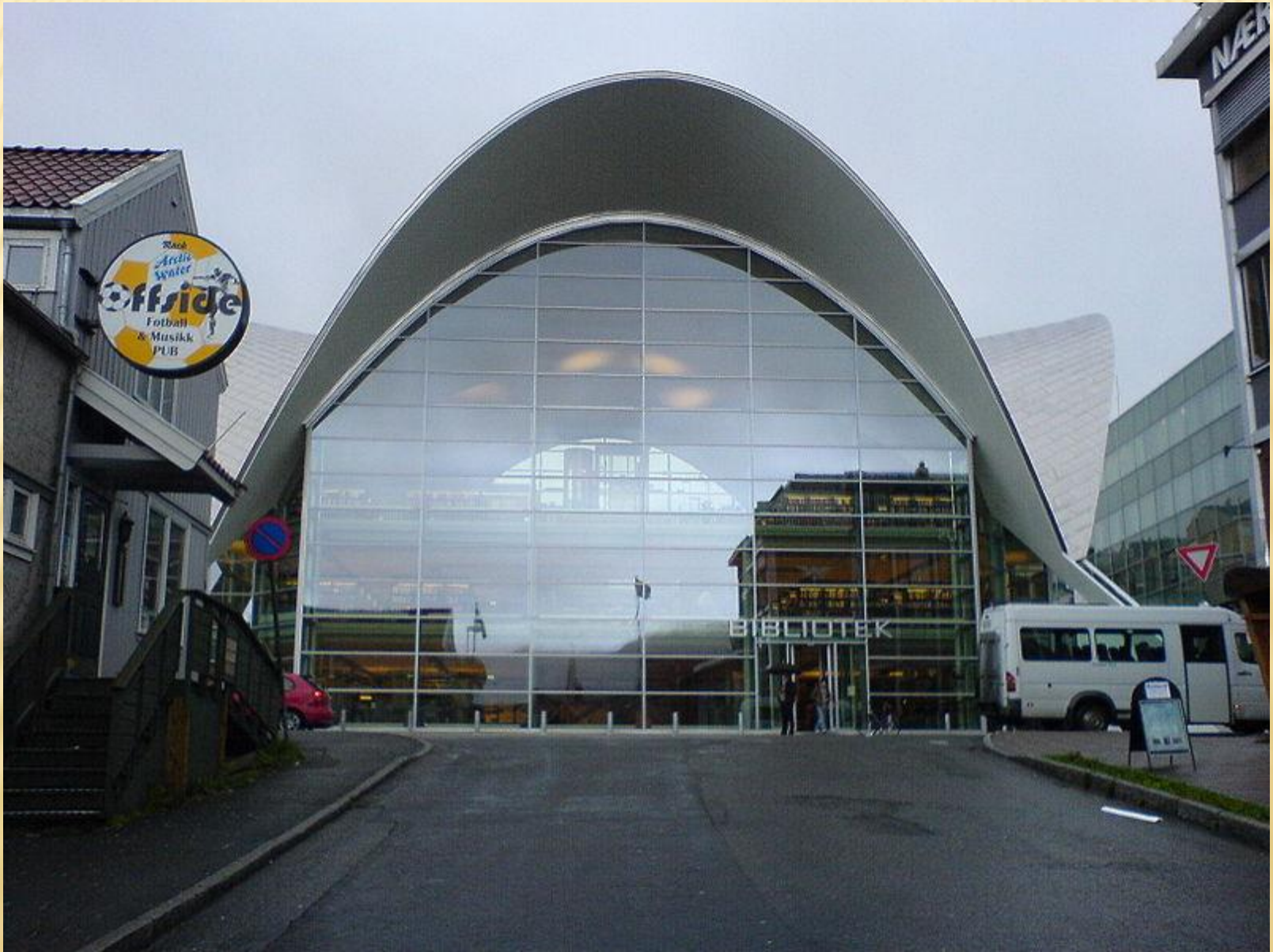

ЛУЧИ ПРОЖЕКТОРА

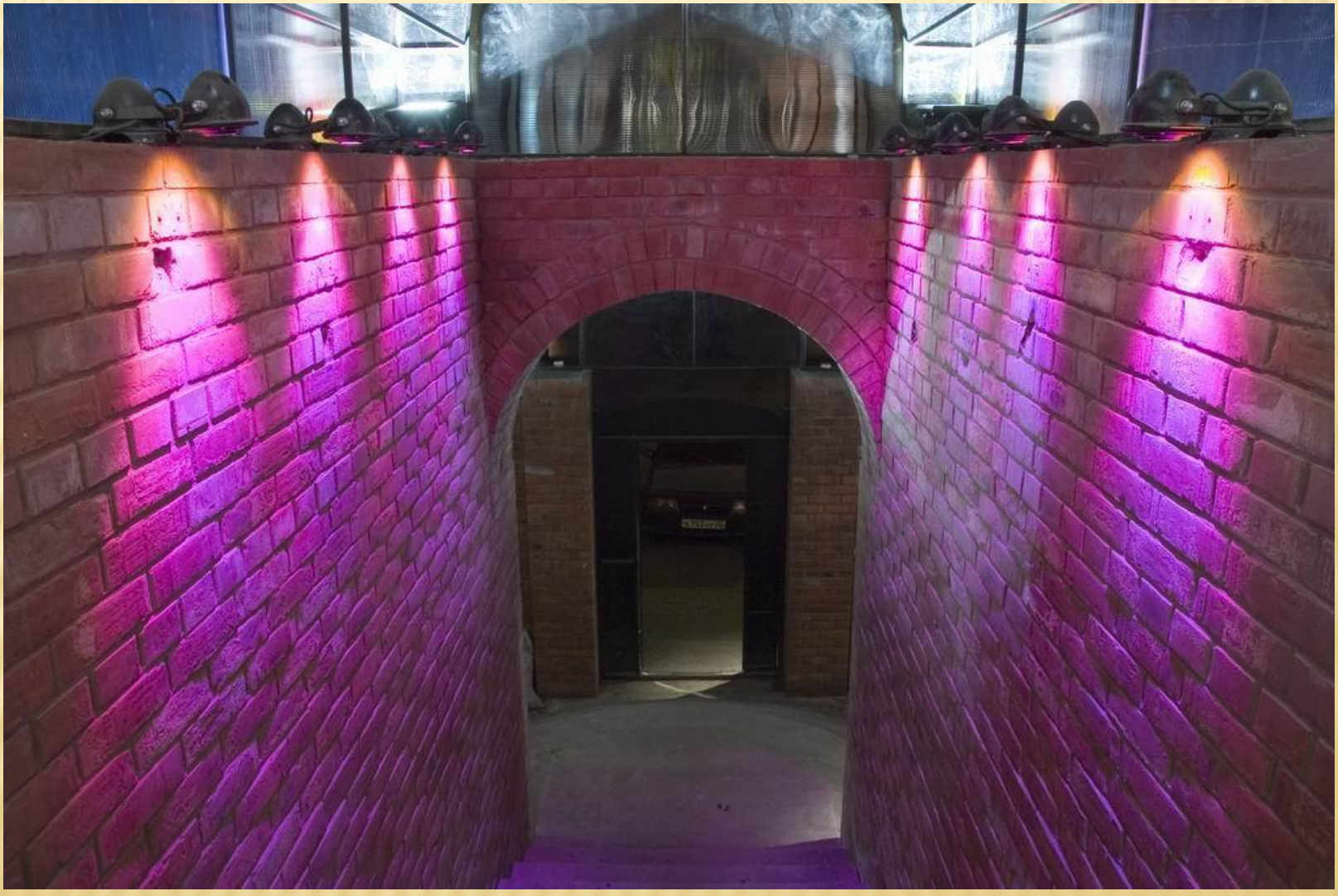

ПАРАБОЛИЧЕСКАЯ СОЛНЕЧНАЯ ЭЛЕКТРОСТАНЦИЯ В КАЛИФОРНИИ, США

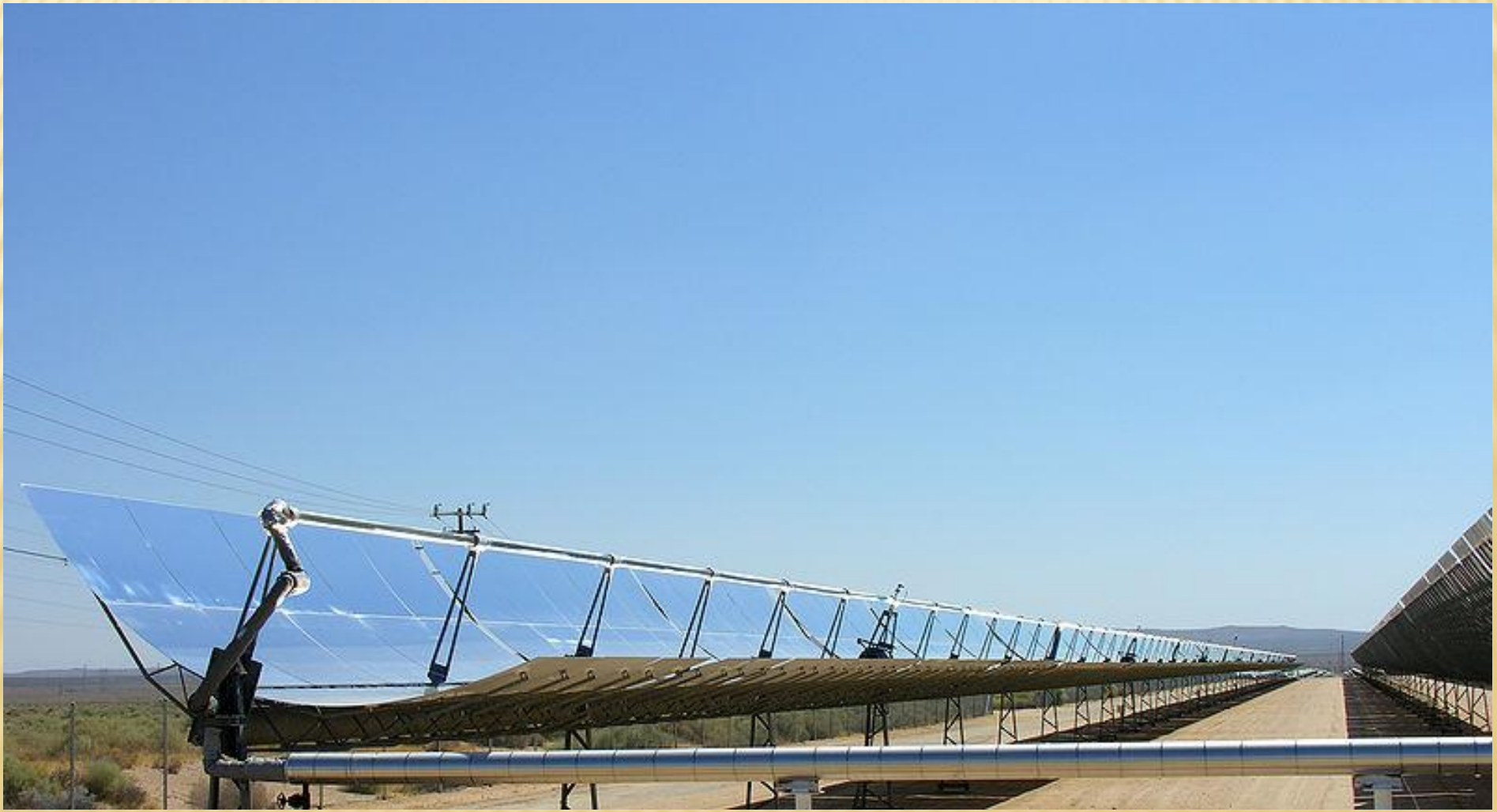

ВРАЩАЮЩИЙСЯ СОСУД С ЖИДКОСТЬЮ

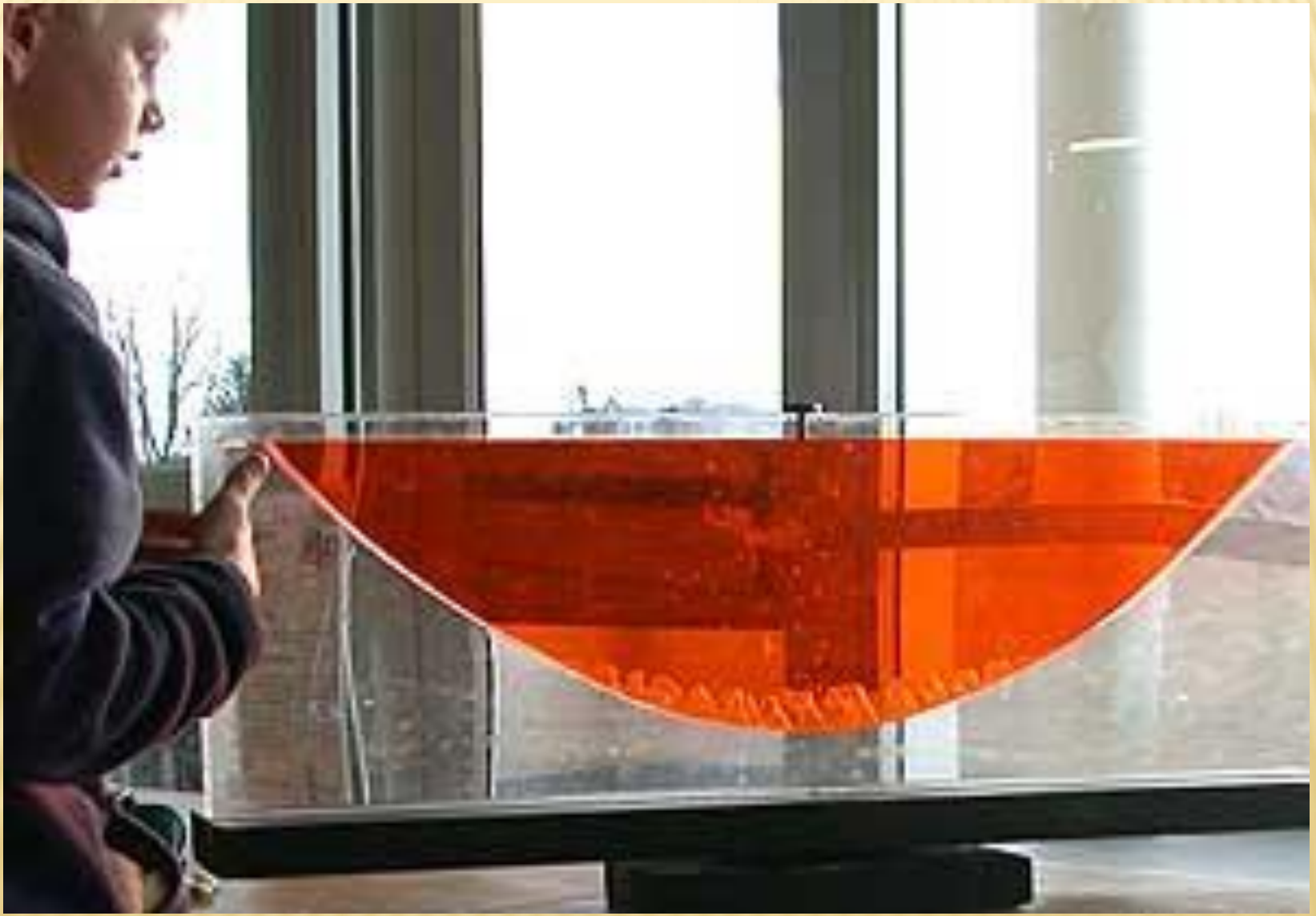

ТЕМА УРОКА:

Построение графика квадратичной функции

ЦЕЛИ УРОКА:

- Сформулировать алгоритм построения графика квадратичной функции, т. е. функции вида $y = ax^2+bx+c$.
- Научиться строить график квадратичной функции по алгоритму.

АЛГОРИТМ ПОСТРОЕНИЯ ГРАФИКА КВАДРАТИЧНОЙ ФУНКЦИИ

- $y = ax^2+bx+c$
- *Определить направление ветвей параболы*
- *Определить координаты вершины параболы (m; n) и отметить ее в координатной плоскости:* $m = -b/2a$; $n = y(m)$
- *Построить несколько точек, принадлежащих параболе*
- *Соединить отмеченные точки*

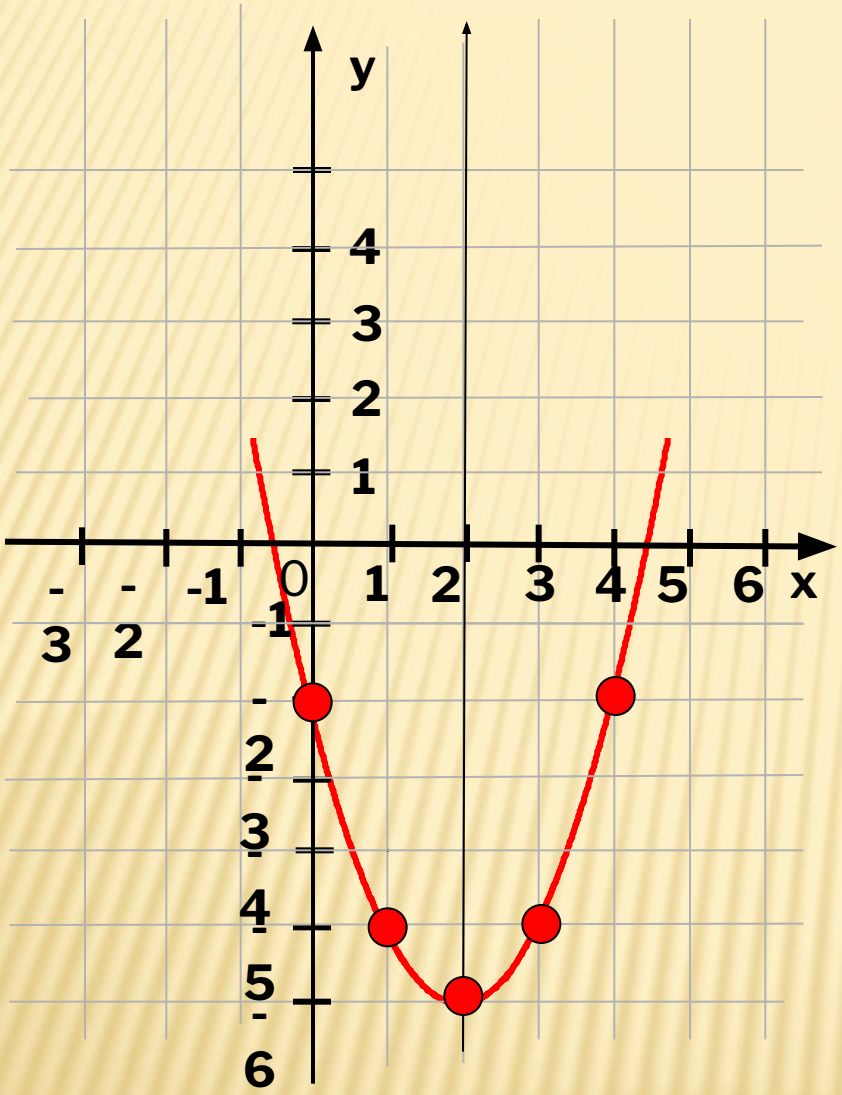

$y = x^2 - 4x - 2$

Графиком функции является парабола, ветви которой направлены вверх.

Координаты вершины:

$m = -b/2a = -(-4)/2 = 2;$

$n = y(2) = 2^2 - 4 \cdot 2 - 2 = -6$

x	0	1	3	4
y	-2	-5	-5	-2

ПОРЕШАЕМ:

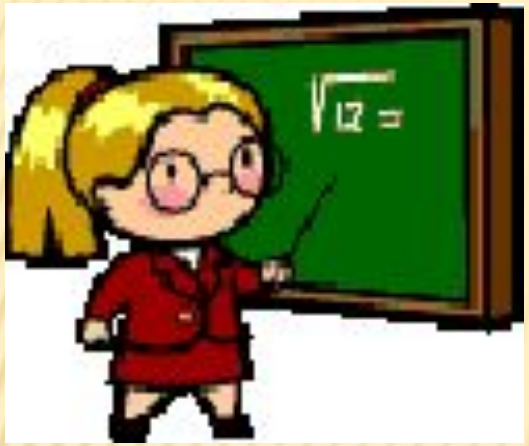

№ 105 (б, в)

ДОМАШНЕЕ ЗАДАНИЕ :

№ 106 (б)

№ 111 (а)

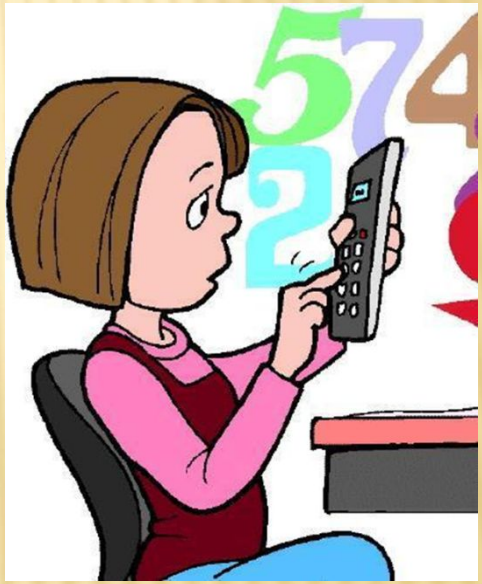

ИТОГИ УРОКА

- Сформулируйте алгоритм построения графика квадратичной функции.
- В чем испытывали трудности?

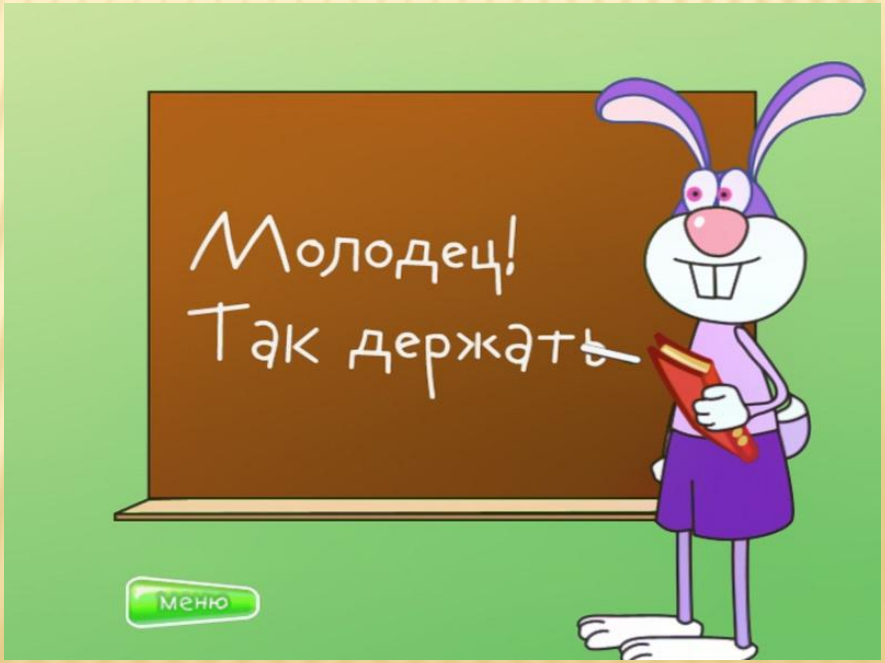

ДРЕВНЯЯ КИТАЙСКАЯ МУДРОСТЬ

СКАЖИ МНЕ - И Я ЗАБУДУ,
ПОКАЖИ МНЕ - И Я ЗАПОМНЮ,
ВОВЛЕКИ МЕНЯ – И Я ПОЙМУ

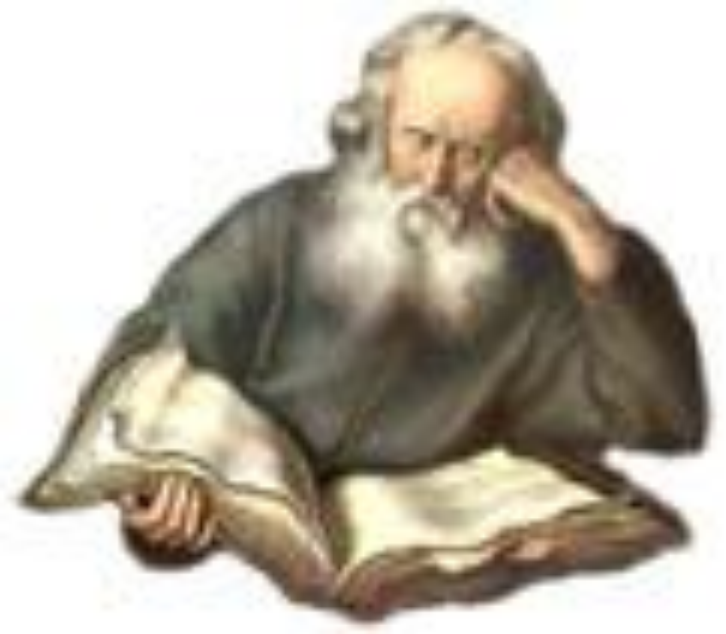