Математический диктант

Равнобедренный треугольник. Признаки равенства треугольников.

МБОУ СОШ с.Ургала Хазиахметова Г.С.

1.

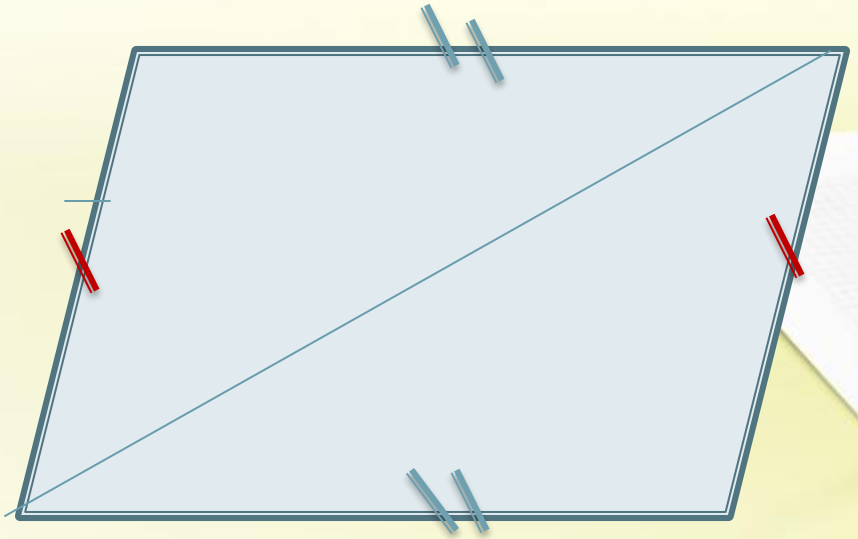

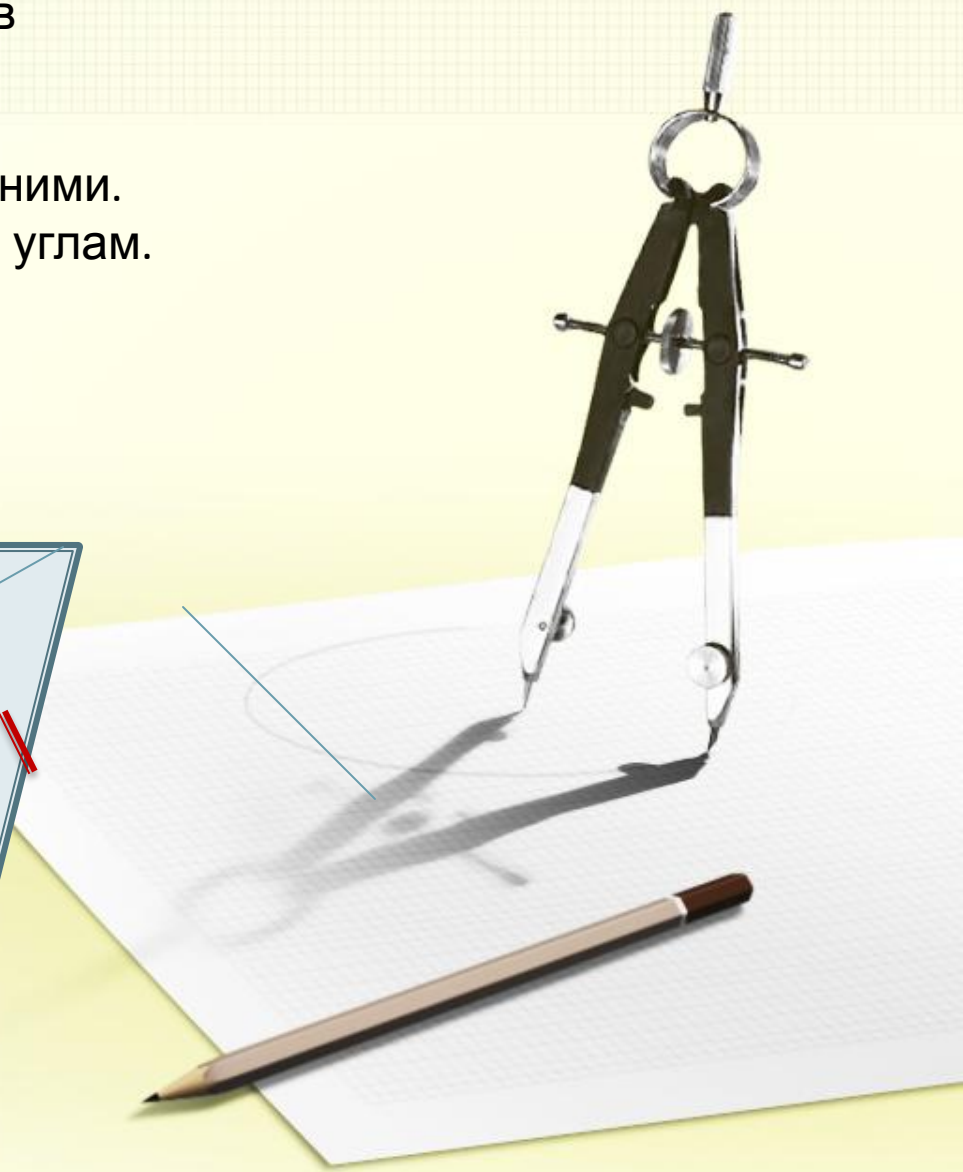

Определите, в силу какого признака равенства треугольников треугольники ABC и CDA равны, если AD = BC, AB = DC.

1. По двум сторонам и углу между ними.
2. По стороне и прилежащим к ней углам.
3. По трем сторонам.
4. Треугольники не равны.

2.

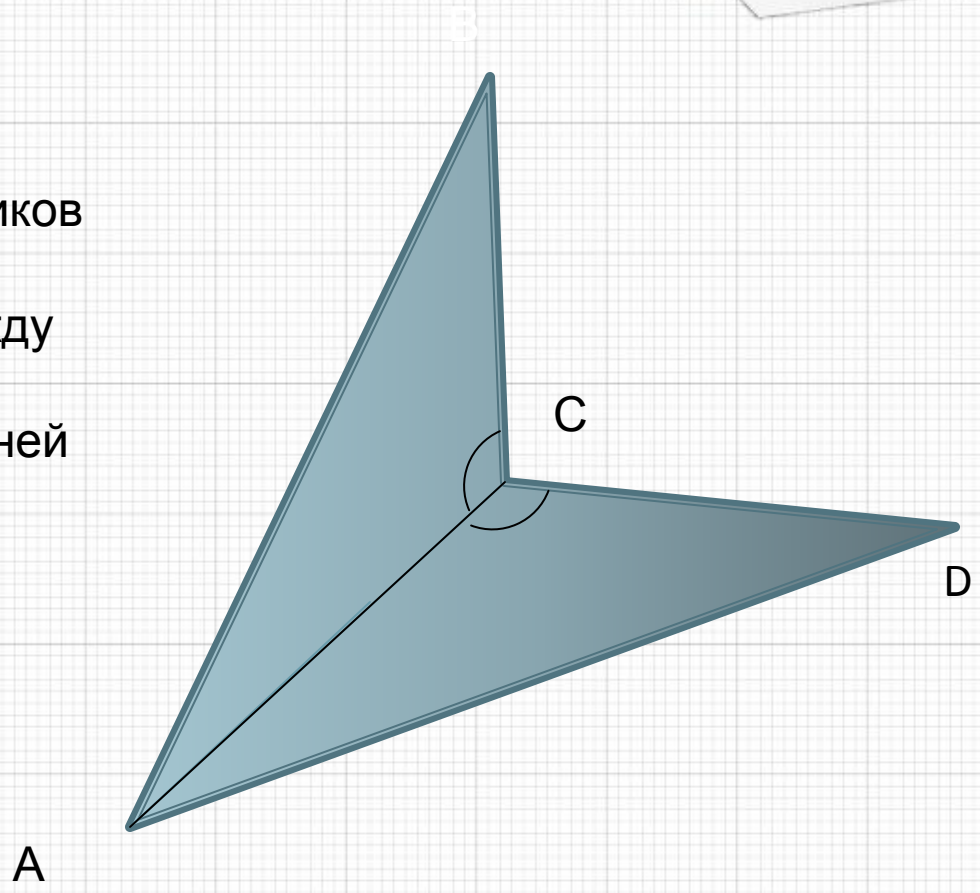

Отрезок AC — биссектриса угла BAD. В треугольниках ABC и ADC углы BC A и DC A равны. Определите, в силу какого признака равенства треугольников треугольники ABC и CD A равны.

1. По двум сторонам и углу между ними.
2. По стороне и прилежащим к ней углам.
3. По трем сторонам.
4. Определить невозможно.

3.

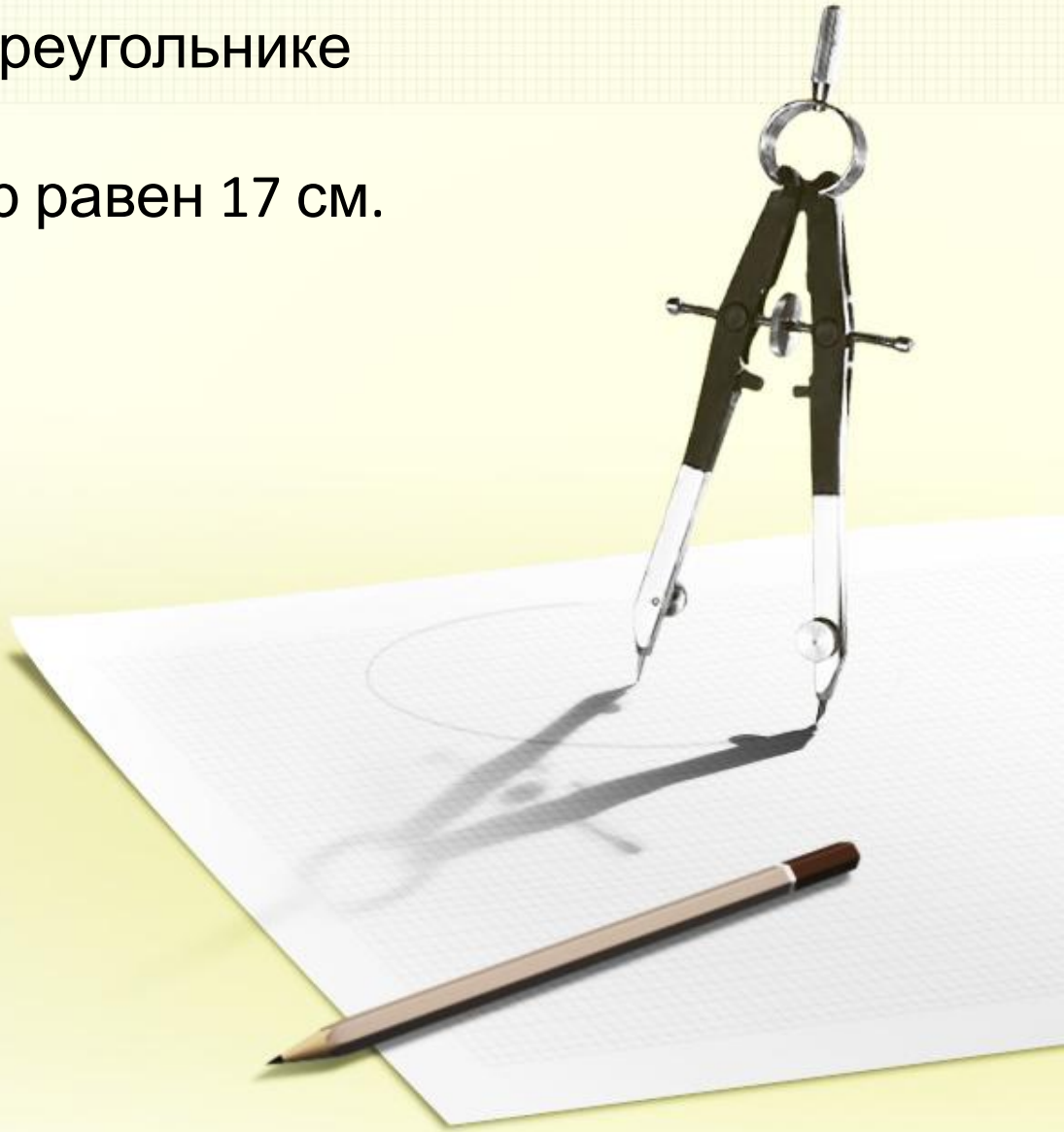

В равнобедренном треугольнике ABC основание AC равно 7 см, а периметр равен 17 см. Найдите боковую сторону AB.

Ответ:

4.

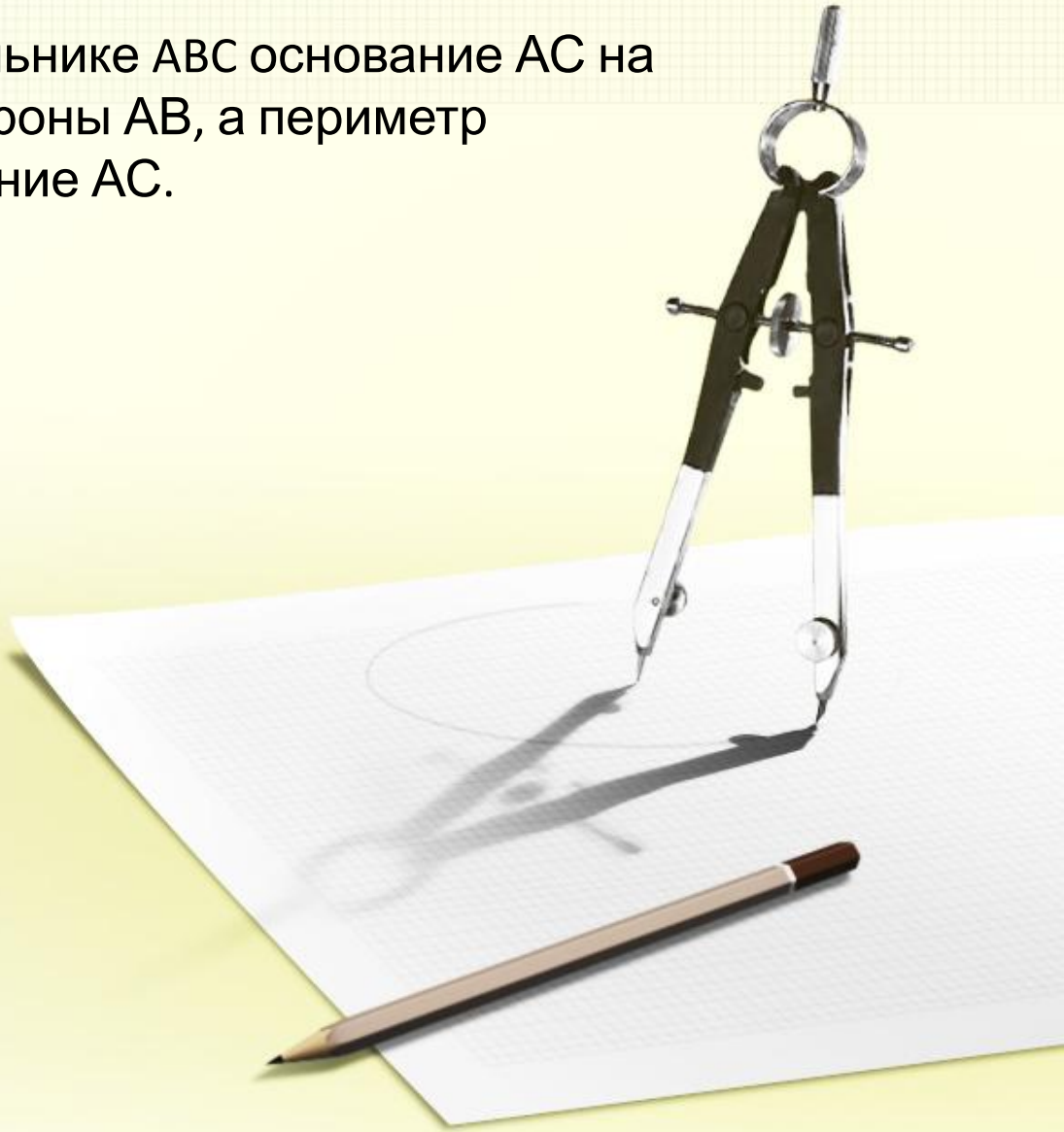

В равнобедренном треугольнике ABC основание AC на 1 см меньше его боковой стороны AB, а периметр равен 23 см. Найдите основание AC.

Ответ:

5.

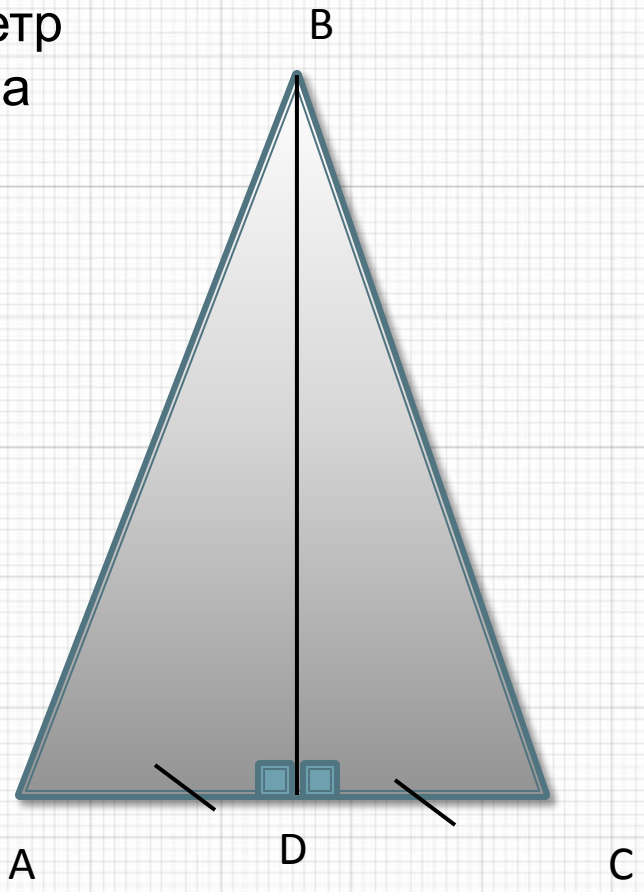

В треугольнике ABC высота BD является медианой треугольника. Найдите периметр треугольника ABC, если периметр треугольника ABD равен 15 см, а высота BD равна 4 см.

Ответ:

6. Определите вид треугольника, если одна его сторона равна 5 см, другая — 3 см, а периметр равен 14 см.

1. Равнобедренный треугольник.

2. Равносторонний треугольник.

3. Разносторонний треугольник.

4. Такой треугольник не существует.

7.

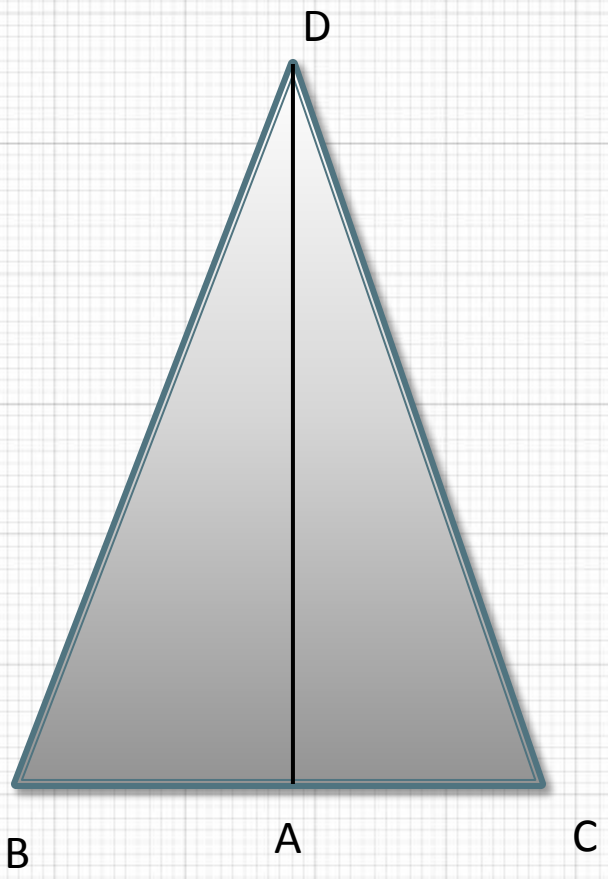

В равнобедренном треугольнике BDC с основанием CB проведена биссектриса DA. Определите углы ADC и CAD, если угол CDB = 120°.

Ответ: угол ADC =

уголCAP =

8.

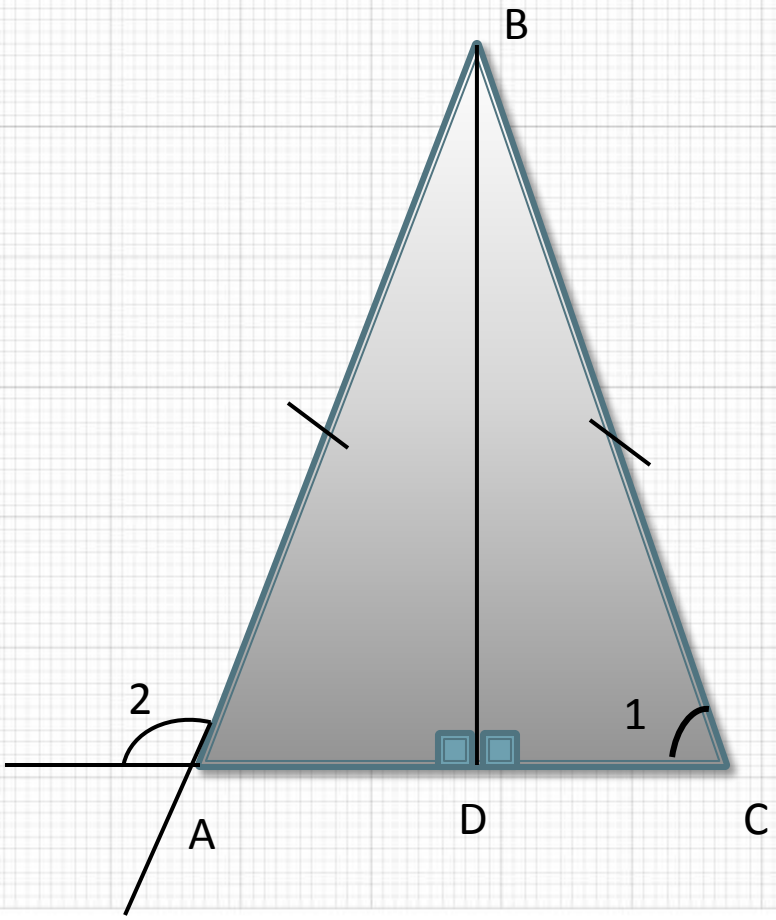

Треугольник ABC — равнобедренный с основанием AC. Определите угол 2, если угол 1 = 56°.

Ответ:

9.

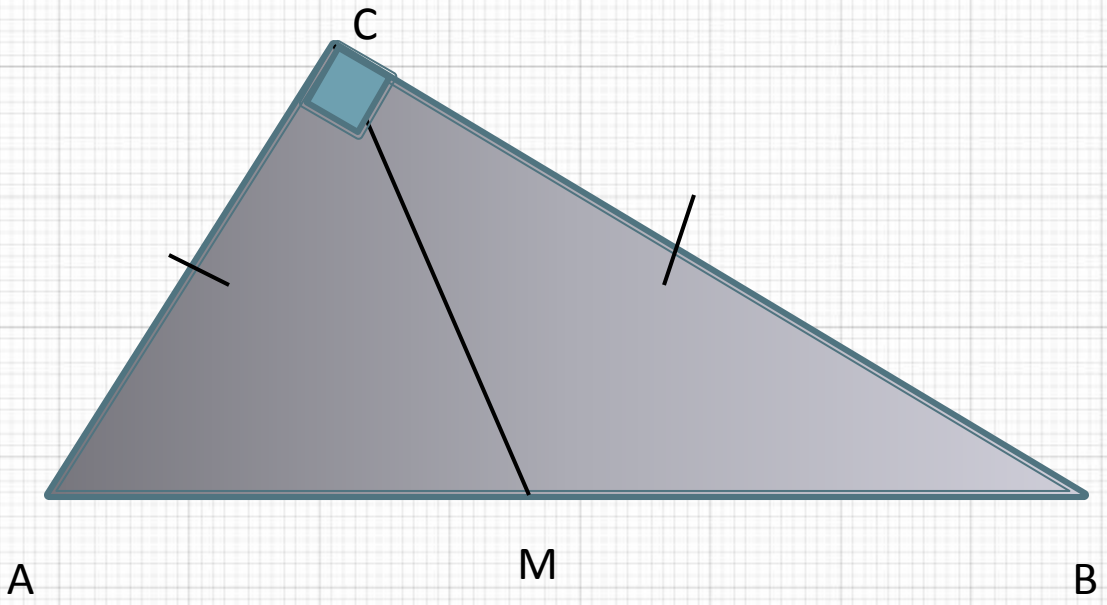

В треугольнике ABC проведена медиана CM. Известно, что
CM = MB, уголCAM = 68°, уголACB =
= 90°. Найдите угол MBC.

10. В равнобедренном треугольнике ABC боковая сторона
AB в два раза больше его основания AC, а периметр
равен 30 см. Найдите основание AC.

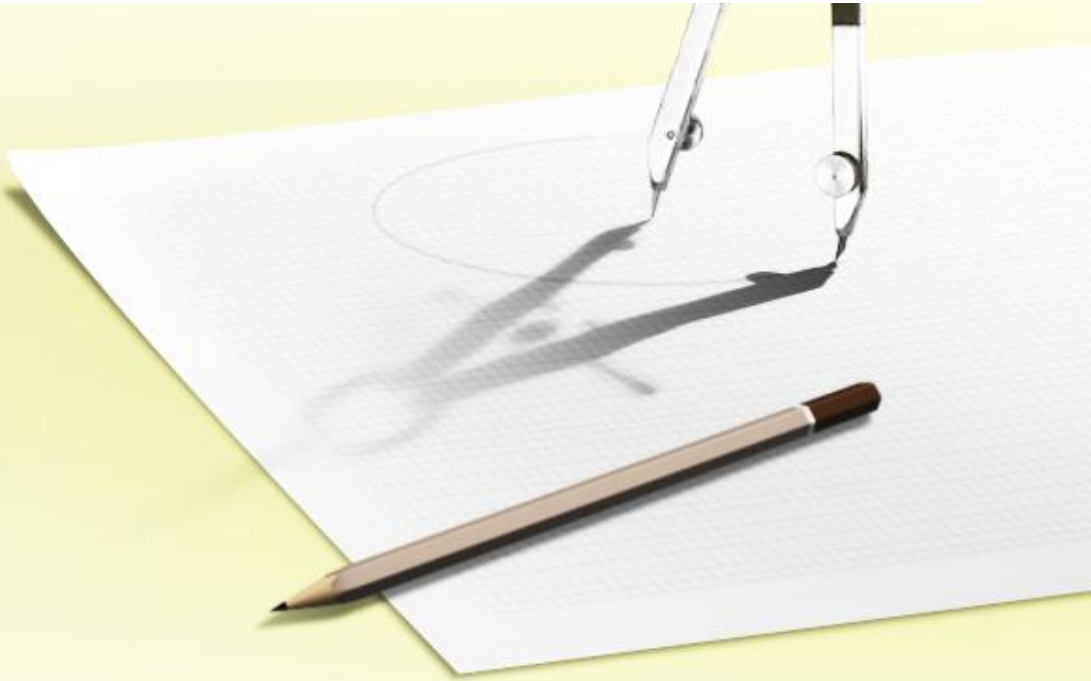

Периметр равнобедренного треугольника равен 1 м, а основание 40 см. Тогда боковая сторона треугольника будет равна

а) 30 см;

б) 20 см;

в) 0,6 м;

г) 70 см.