СООТНОШЕНИЯ МЕЖДУ СТОРОНАМИ И УГЛАМИ ПРЯМОУГОЛЬНОГО ТРЕУГОЛЬНИКА

Доронкина Светлана Вячеславовна
Учитель математики МОУ СОШ № 75
Городской округ «Город Лесной»
Свердловская область

Синус, косинус, тангенс острого угла прямоугольного треугольника

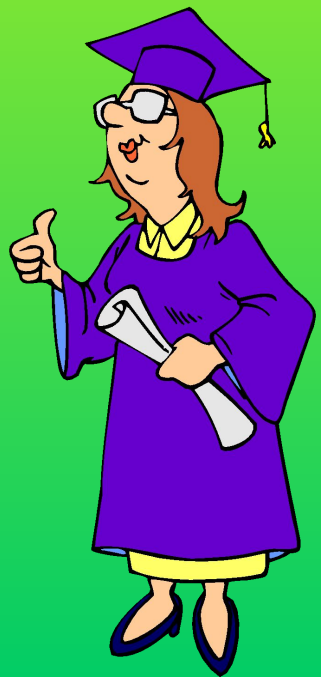

Расположение углов и сторон

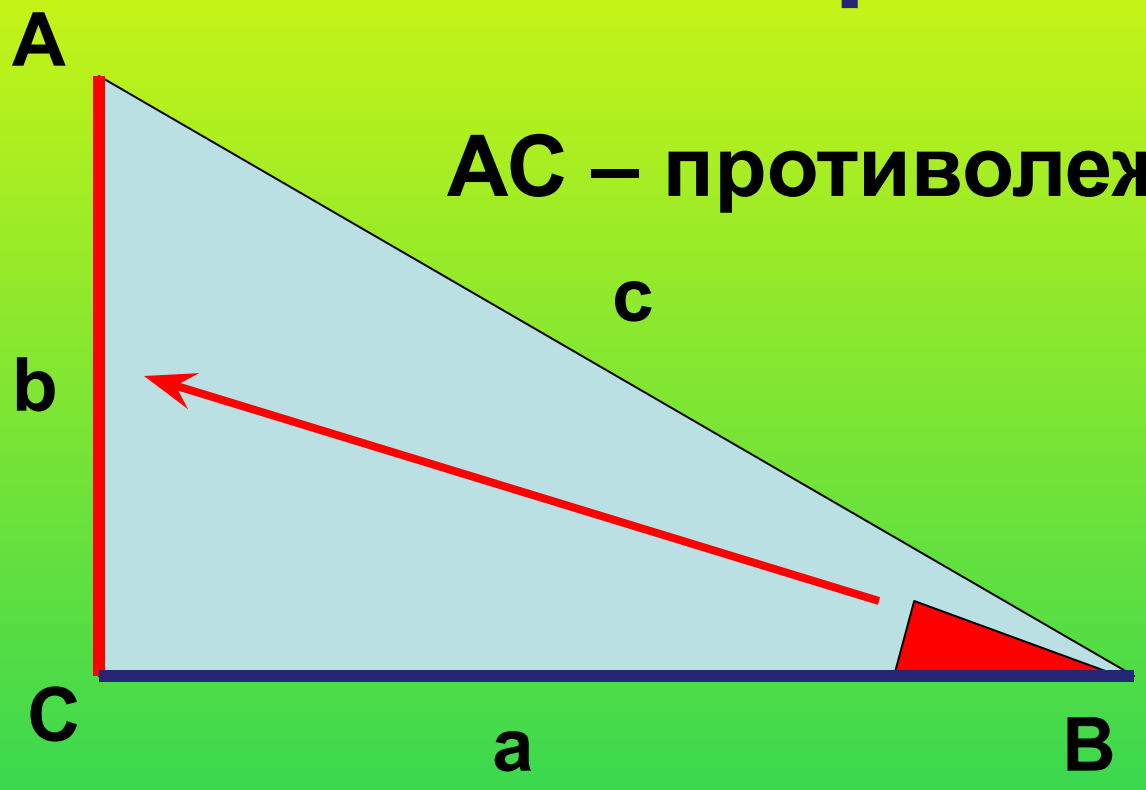

AC – противолежащий катет

BC – прилежащий катет

Расположение углов и сторон

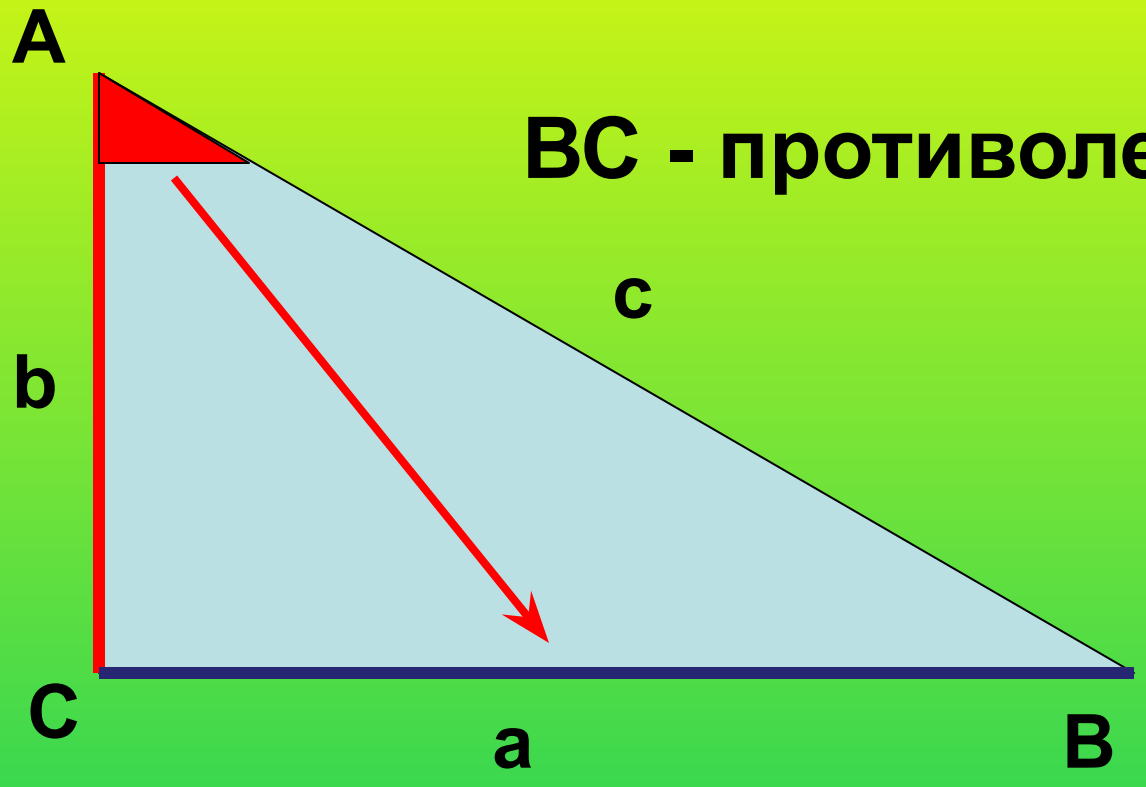

BC - противолежащий катет

AC – прилежащий катет

Отношение сторон

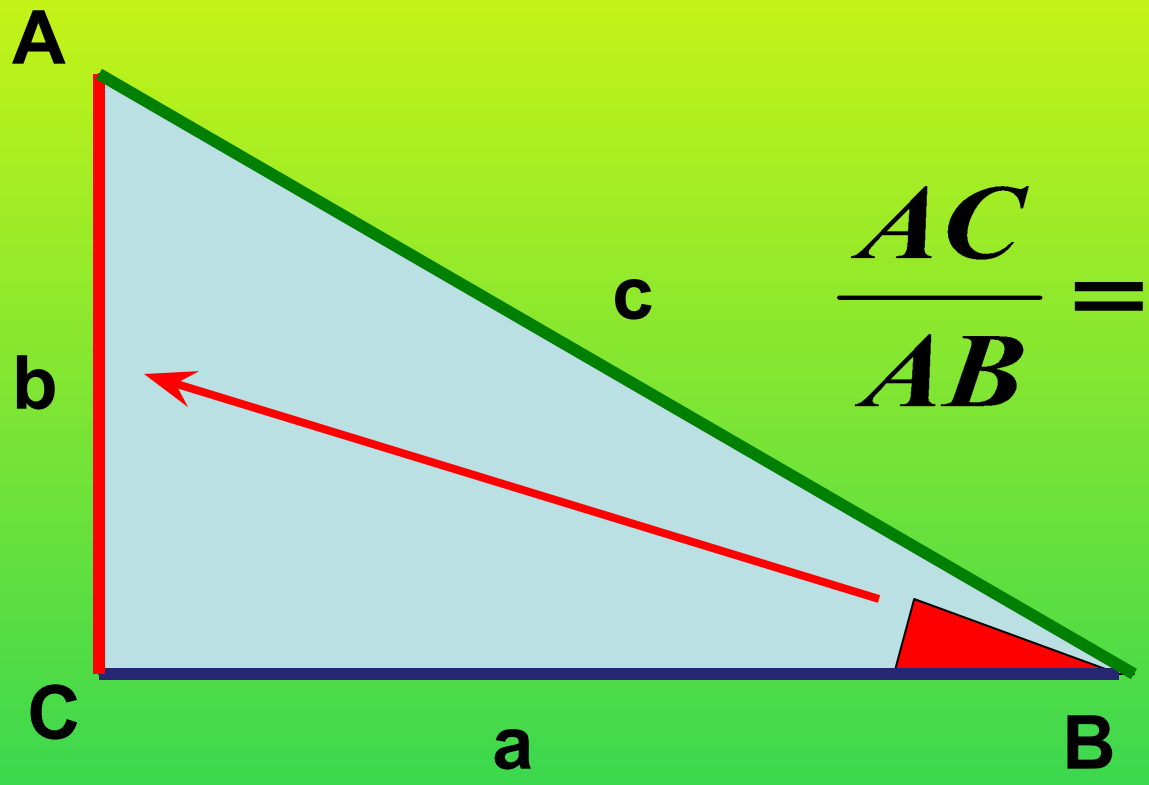

$$\frac{AC}{AB} = \frac{b}{c} = \sin B$$

$$\frac{BC}{AB} = \frac{a}{c} = \cos B$$

Отношение сторон

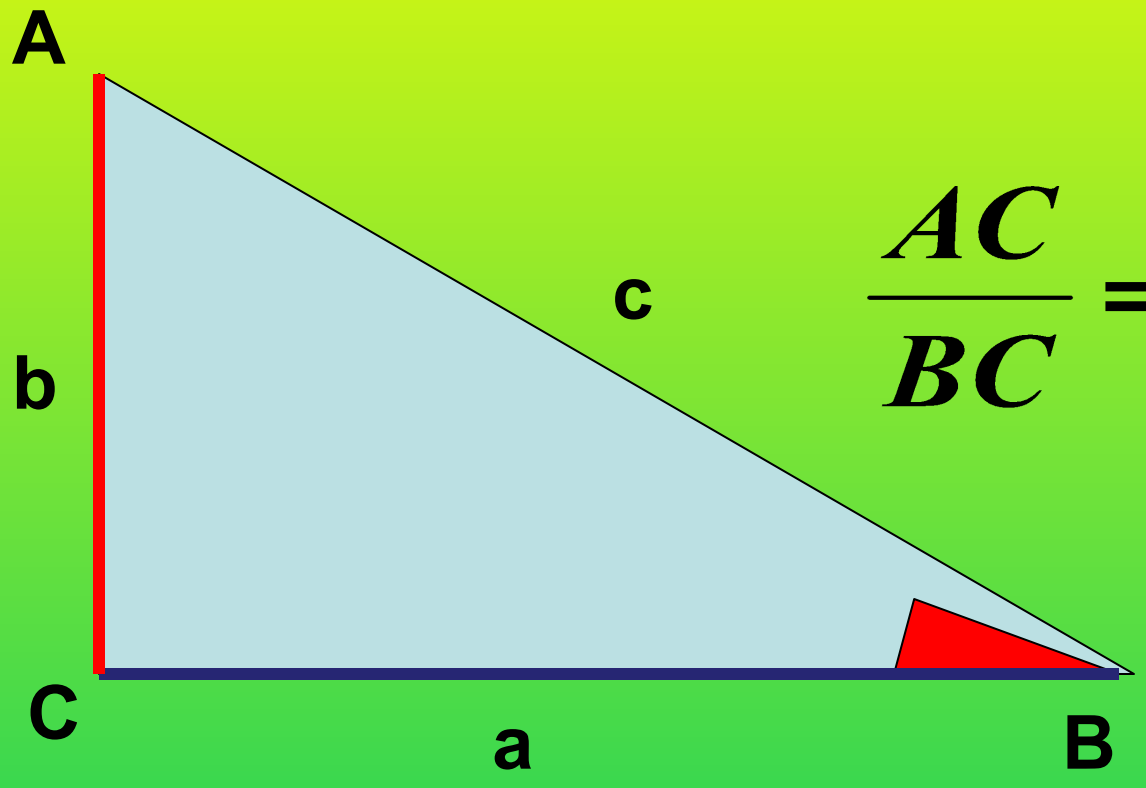

$$\frac{AC}{BC} = \frac{b}{a} = tgB$$

- Тангенсом острого угла в прямоугольном треугольнике называется отношение противолежащего катета к прилежащему катету

Проверь себя

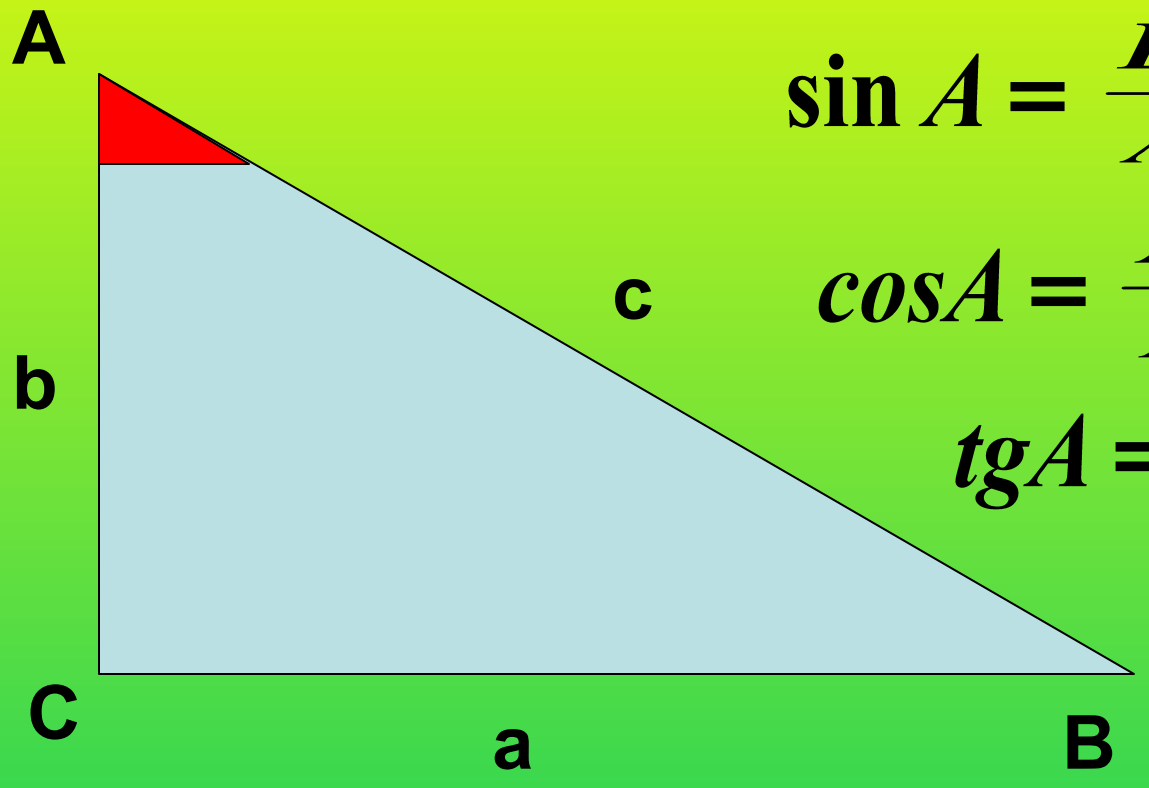

$$\sin A = \frac{BC}{AB} = \frac{a}{c}$$

$$\cos A = \frac{AC}{AB} = \frac{b}{c}$$

$$tgA = \frac{BC}{AC} = \frac{a}{b}$$

Найди синус, косинус, тангенс острых углов

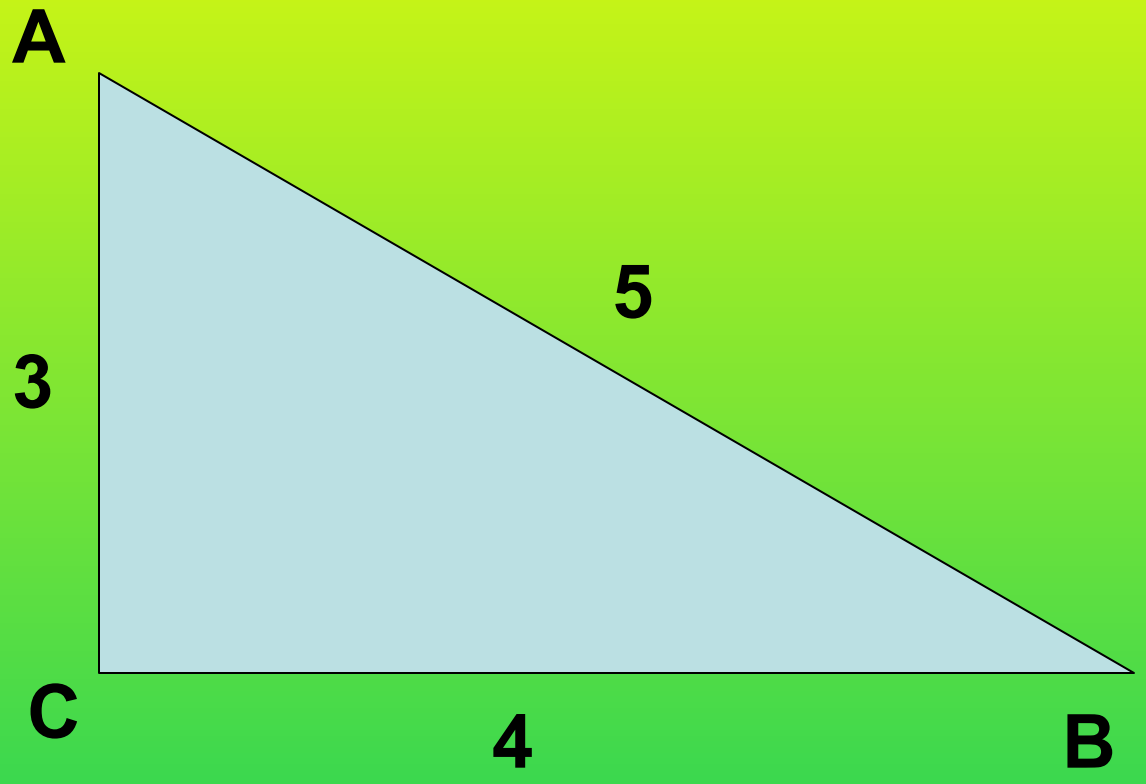

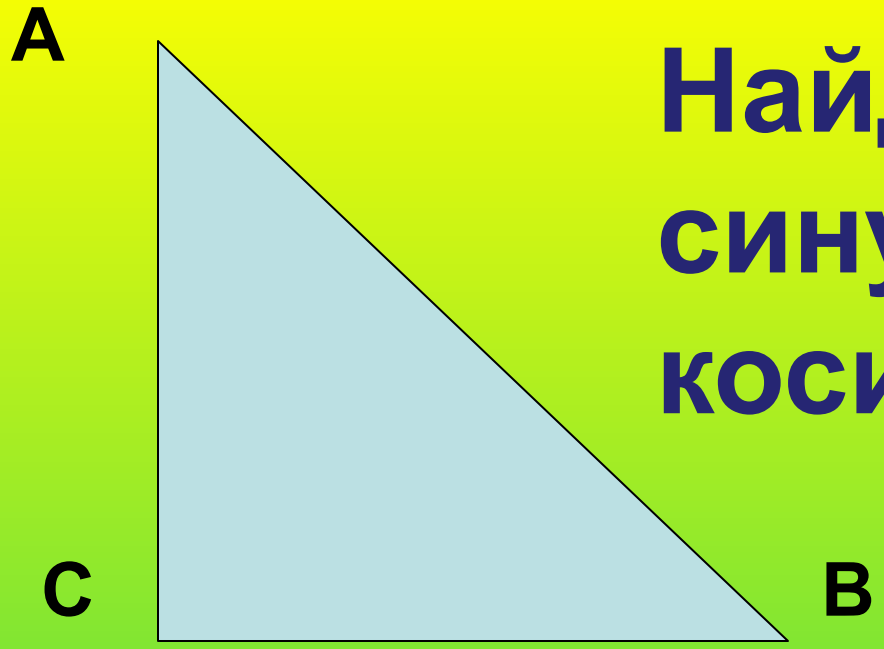

Найдем отношение синуса угла А к его косинусу

$$\frac{\sin A}{\cos A} = \frac{BC}{AB} \div \frac{AC}{AB} = \frac{BC \bullet AB}{AB \bullet AC} = \frac{BC}{AC} = tgA$$

$$\frac{\sin A}{\cos A} = tgA$$

Тангенс угла равен отношению синуса к косинусу этого угла

$$tgA = \frac{\sin A}{\cos A}$$

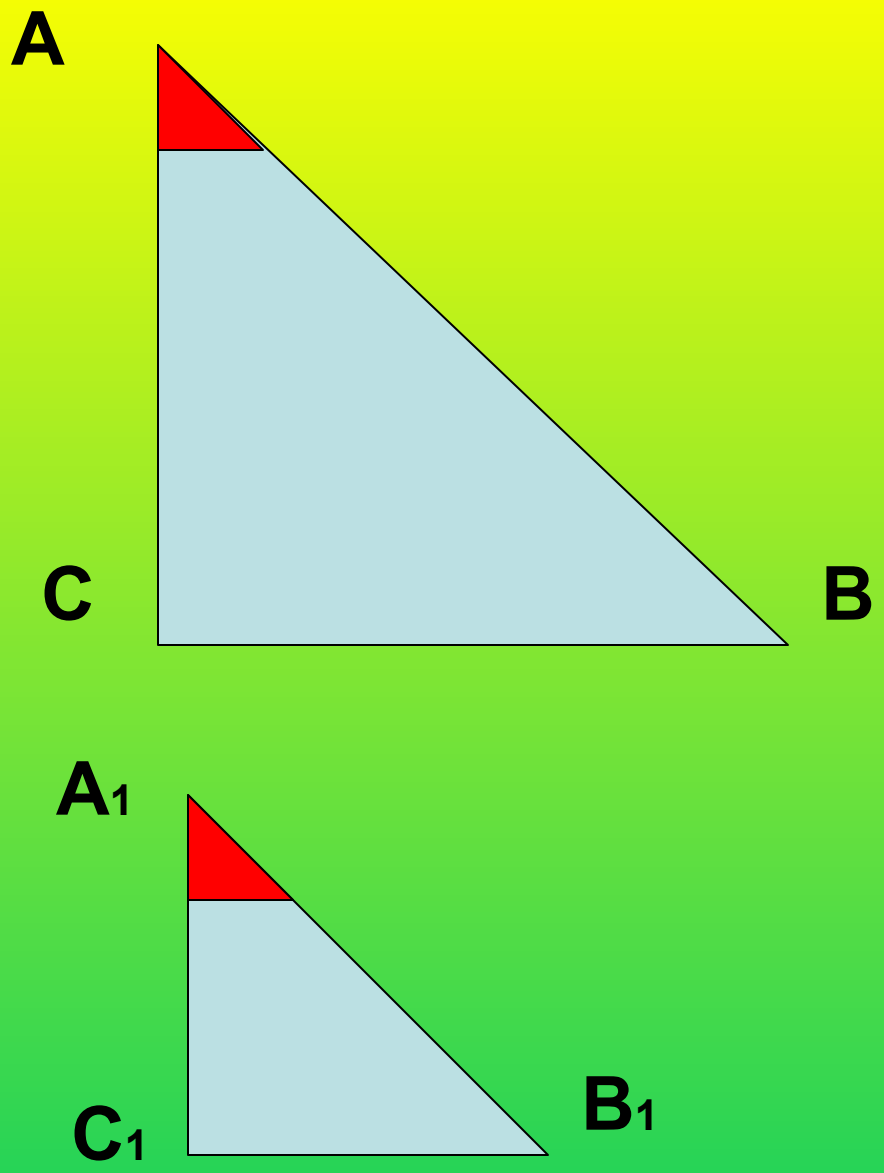

Если острый угол одного треугольника равен острому углу другого треугольника, то

- синусы этих углов равны
- косинусы этих углов равны
- тангенсы этих углов равны

Докажем равенство

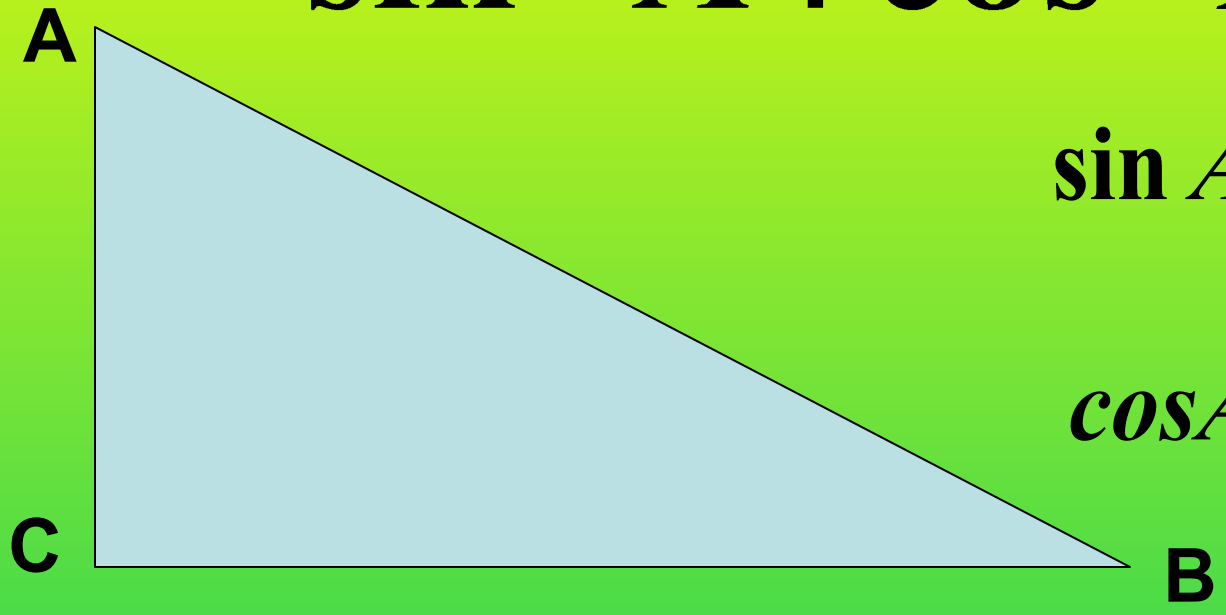

$$\sin^2 A + \cos^2 A = 1$$

$$\sin A = \frac{BC}{AB}$$

$$\cos A = \frac{AC}{AB}$$

$$\frac{BC^2}{AB^2} + \frac{AC^2}{AB^2} = \frac{BC^2 + AC^2}{AB^2} = \frac{AB^2}{AB^2} = 1$$

Основное тригонометрическое тождество

$$\sin^2 A + \cos^2 A = 1$$

Тригонометрия - измерение треугольников