Постоянный электрический ток

Автор презентации
Учитель физики МБОУ СОШ села Манзарас Кукморского района Республики Татарстан
Хабибрахманов Ильдар Аминович

.

Prezentacii.com

- 1 *Физический диктант «Электрическая цепь и её составные части»*
- 2 *Электрическое сопротивление. Закон Ома для участка цепи.*
- 3 *Параллельное и последовательное соединение проводников*

- 1.

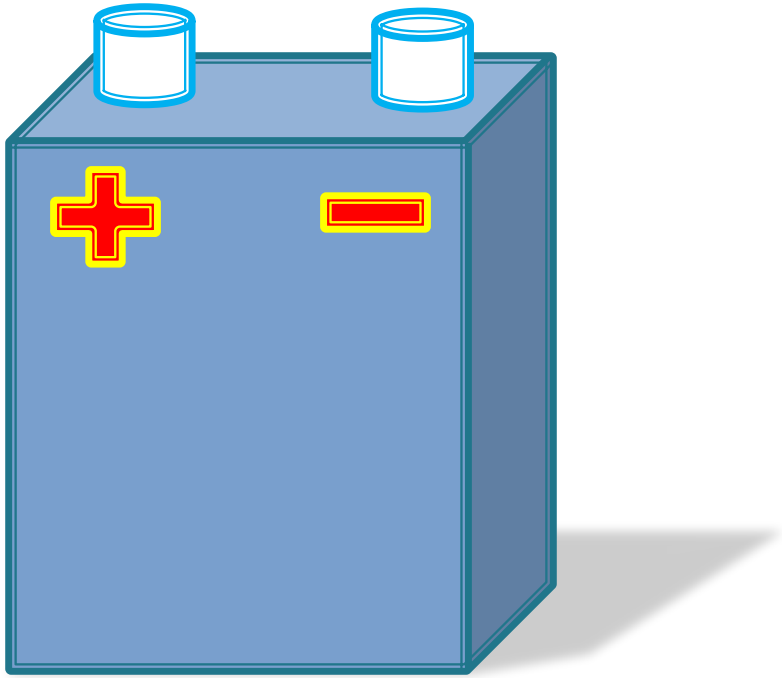

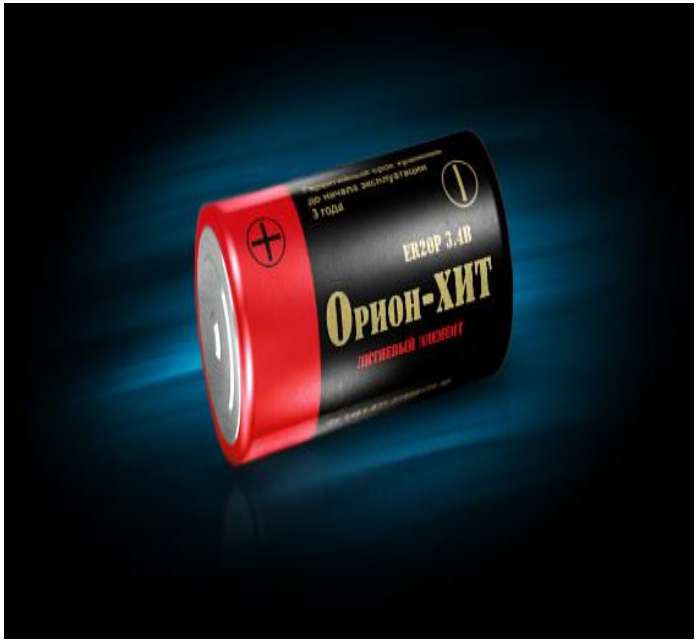

Начертите условное обозначение источника тока.

- **2.**

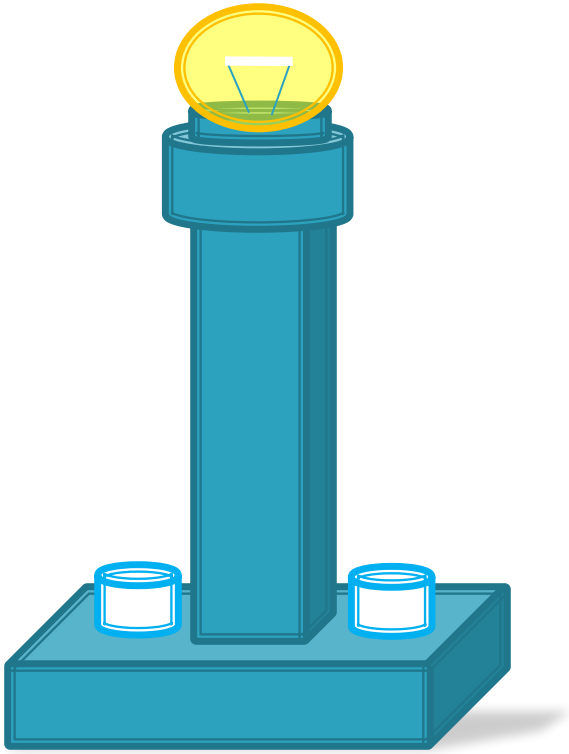

Начертите условное обозначение лампочки.

- **3.**

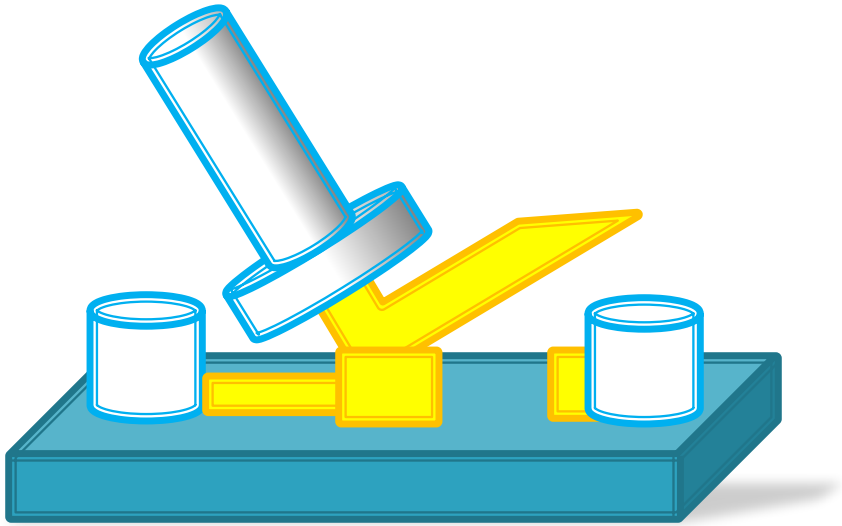

Начертите условное обозначение выключателя.

- **4.**

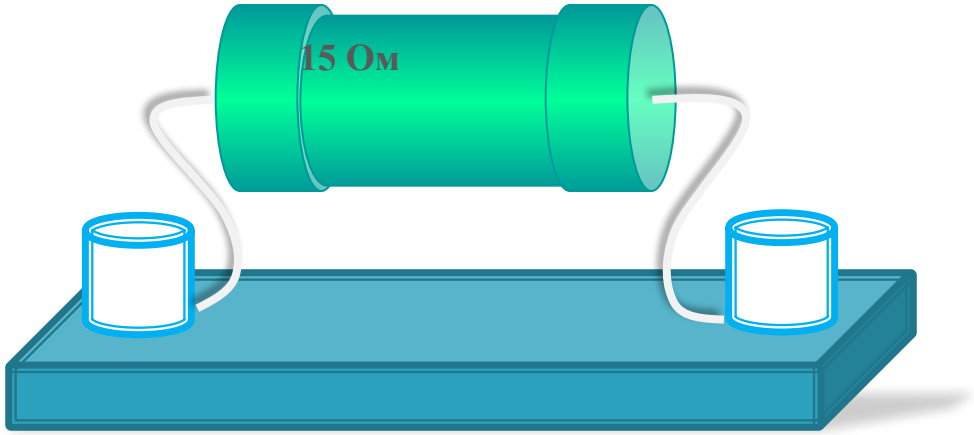

Начертите условное обозначение резистора.

- **5.**

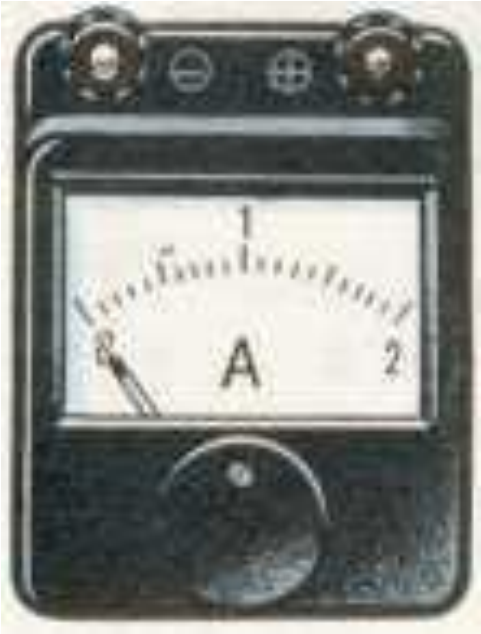

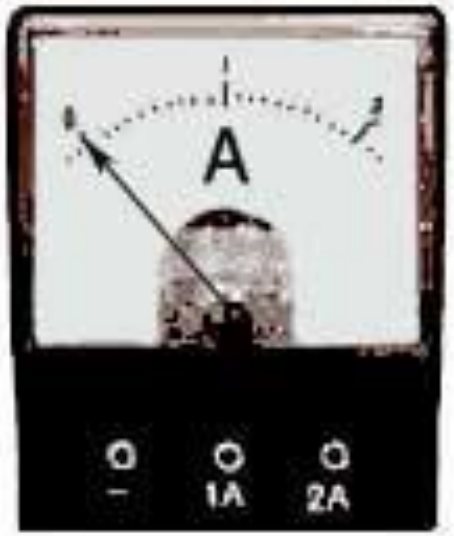

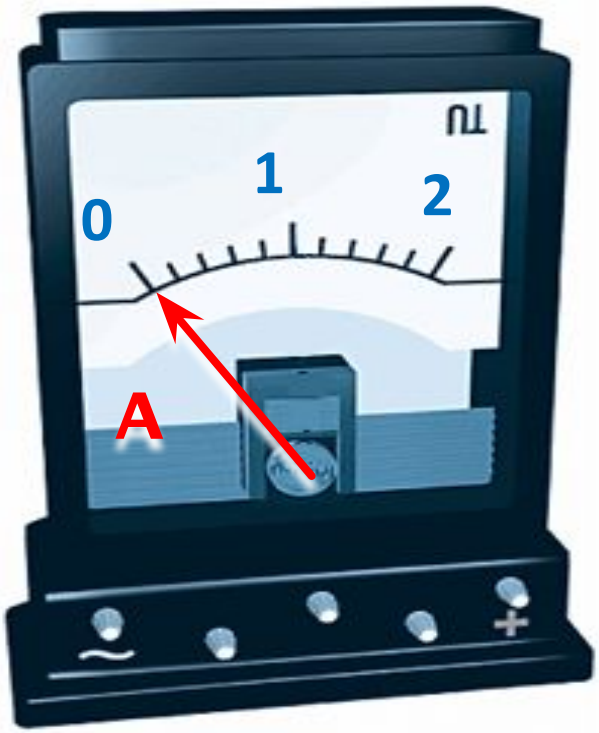

Начертите условное обозначение амперметра.

- **6.**

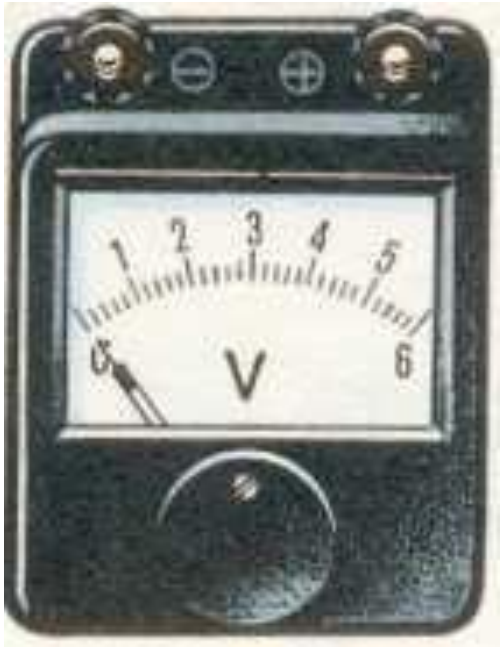

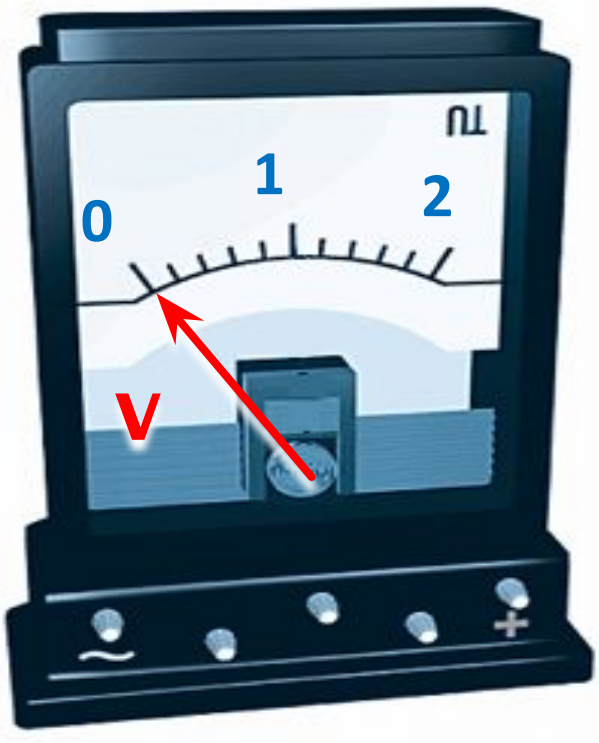

Начертите условное обозначение вольтметра.

- **6.**

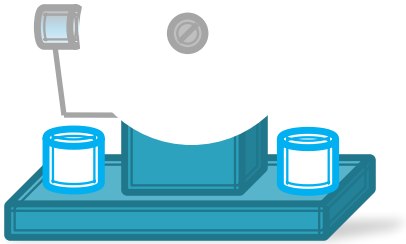

Начертите условное обозначение электрического звонка.

Вычертите принципиальную схему этой цепи.

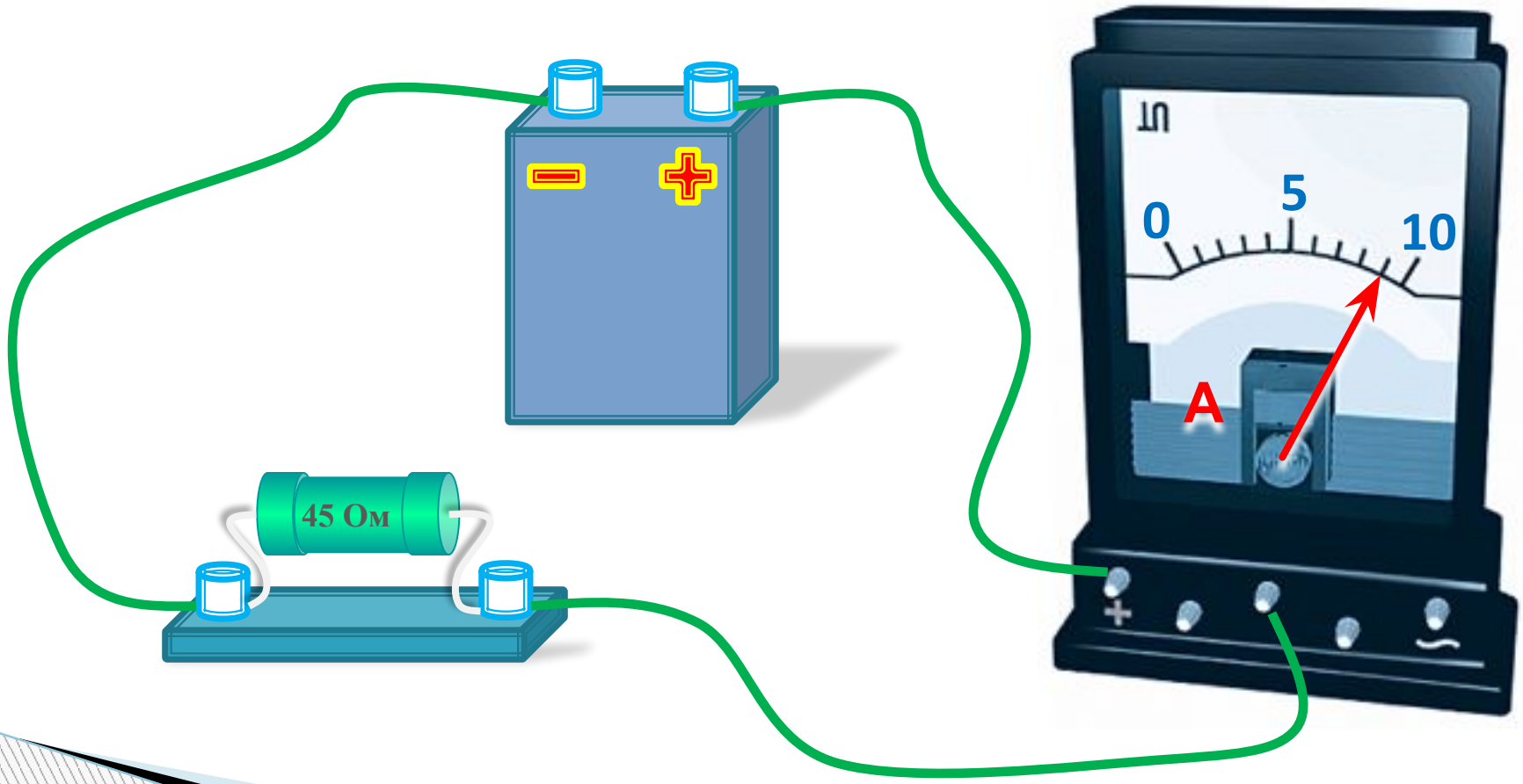

Вычертите принципиальную схему этой цепи.

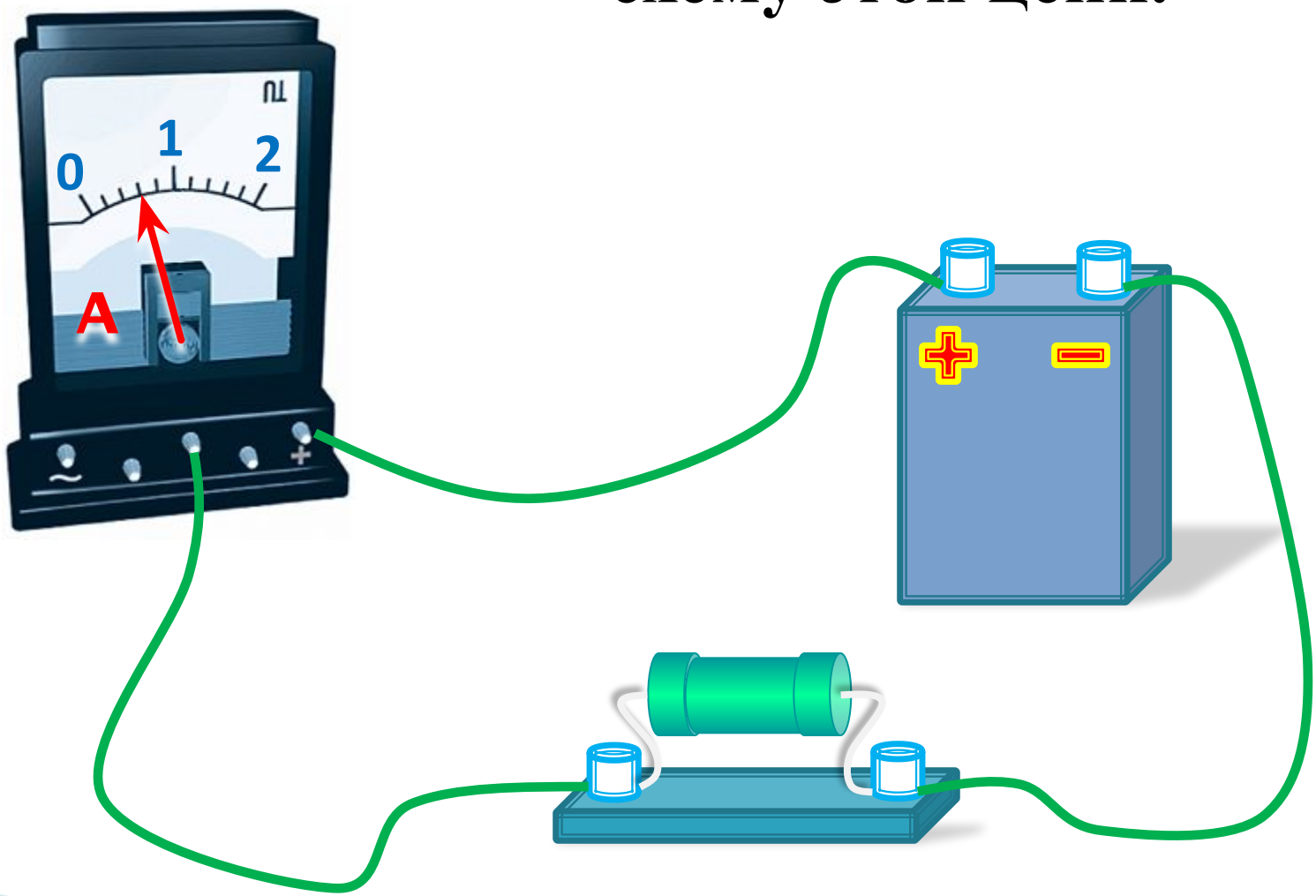

Вычертите принципиальную схему этой цепи.

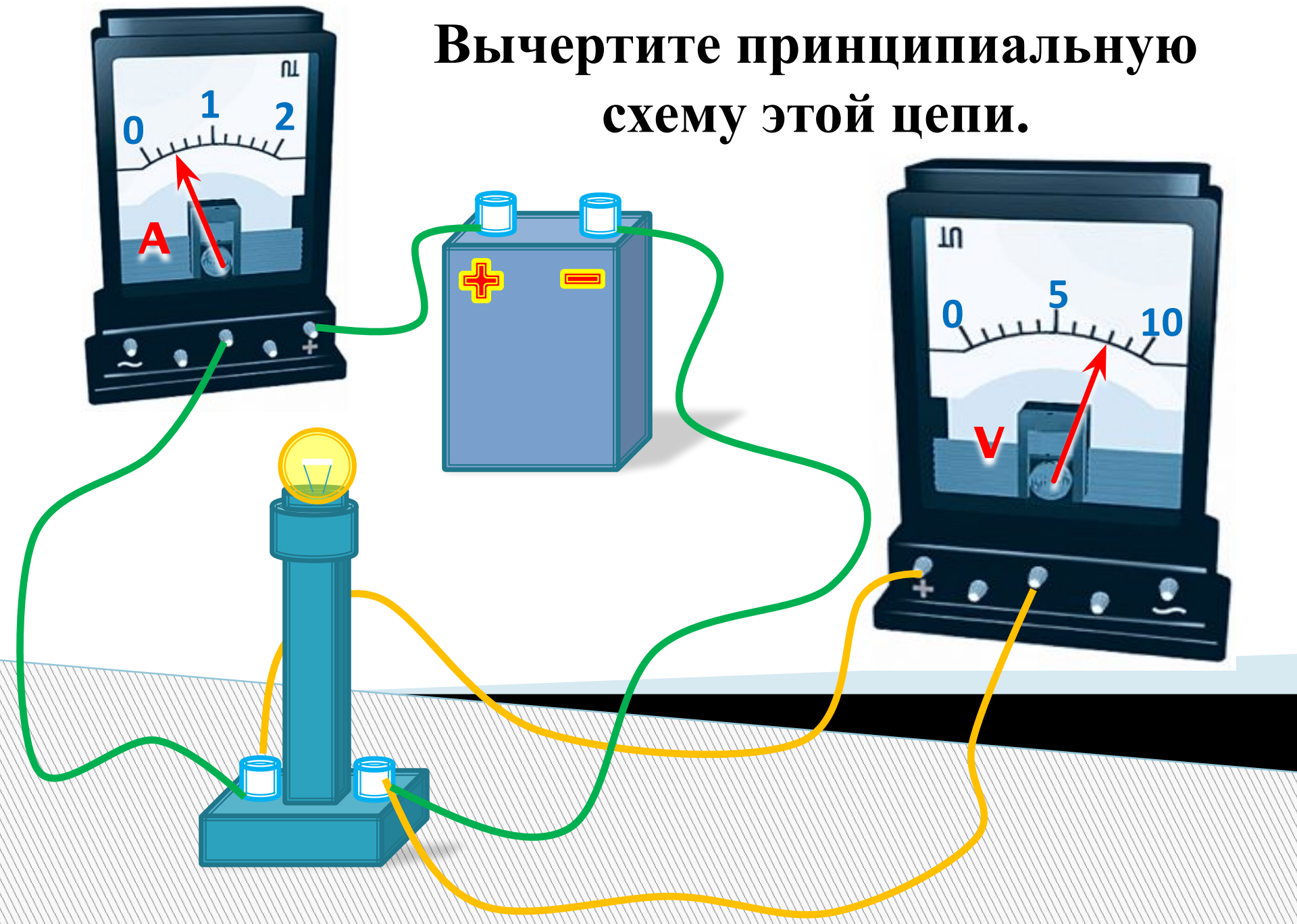

Вычертите принципиальную схему этой цепи.

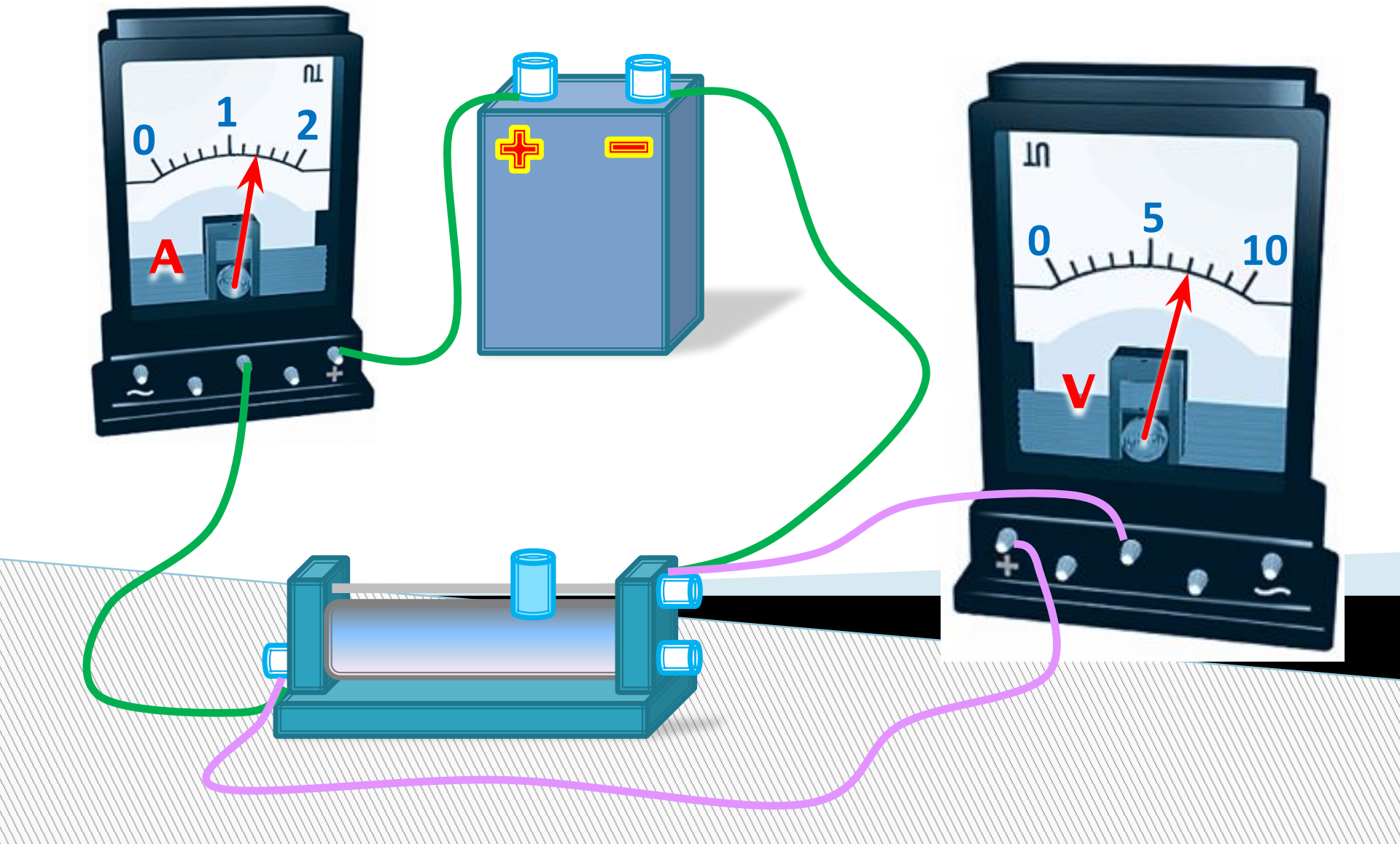

Вычертите принципиальную схему этой цепи.

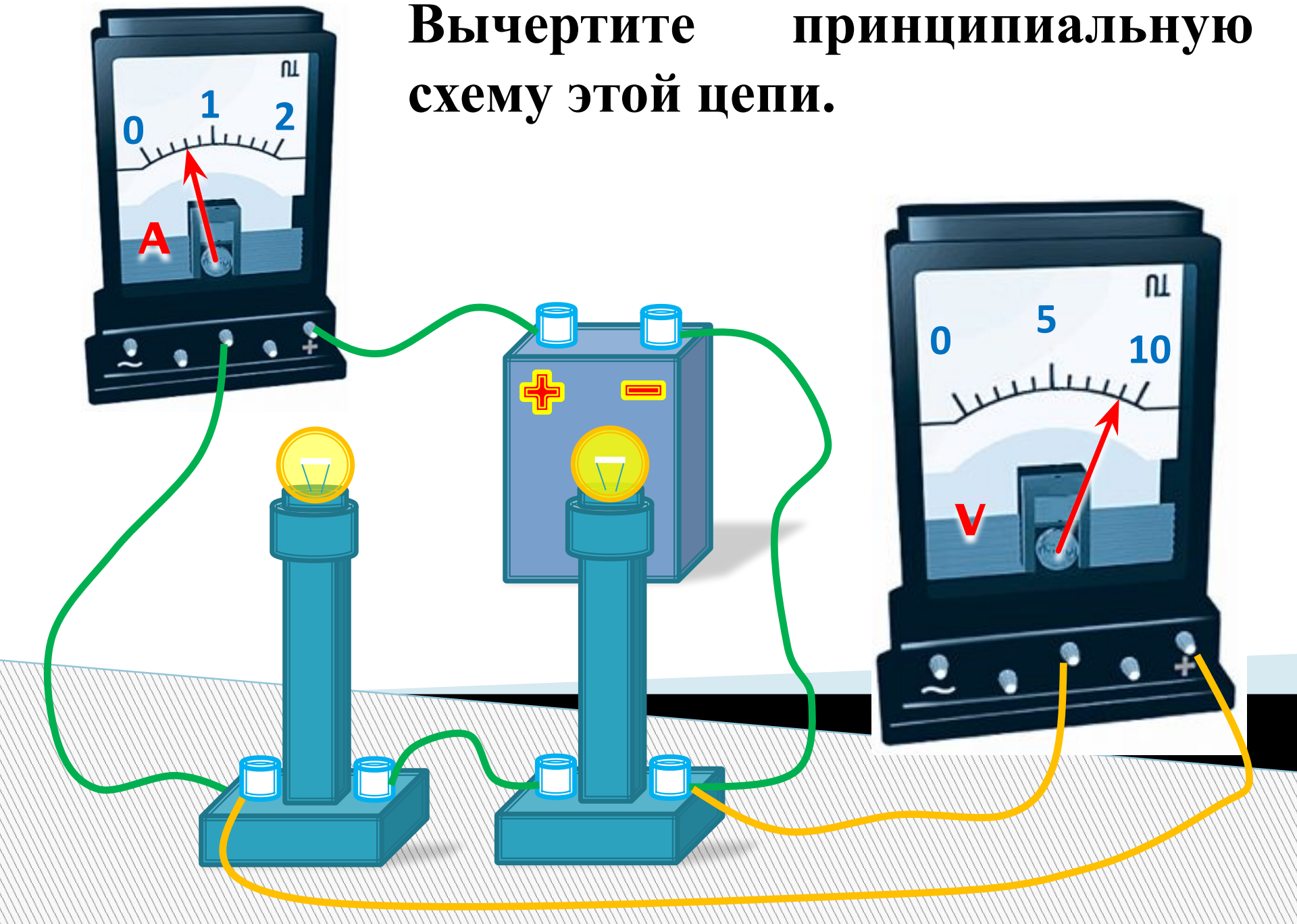

Вычертите принципиальную схему этой цепи.

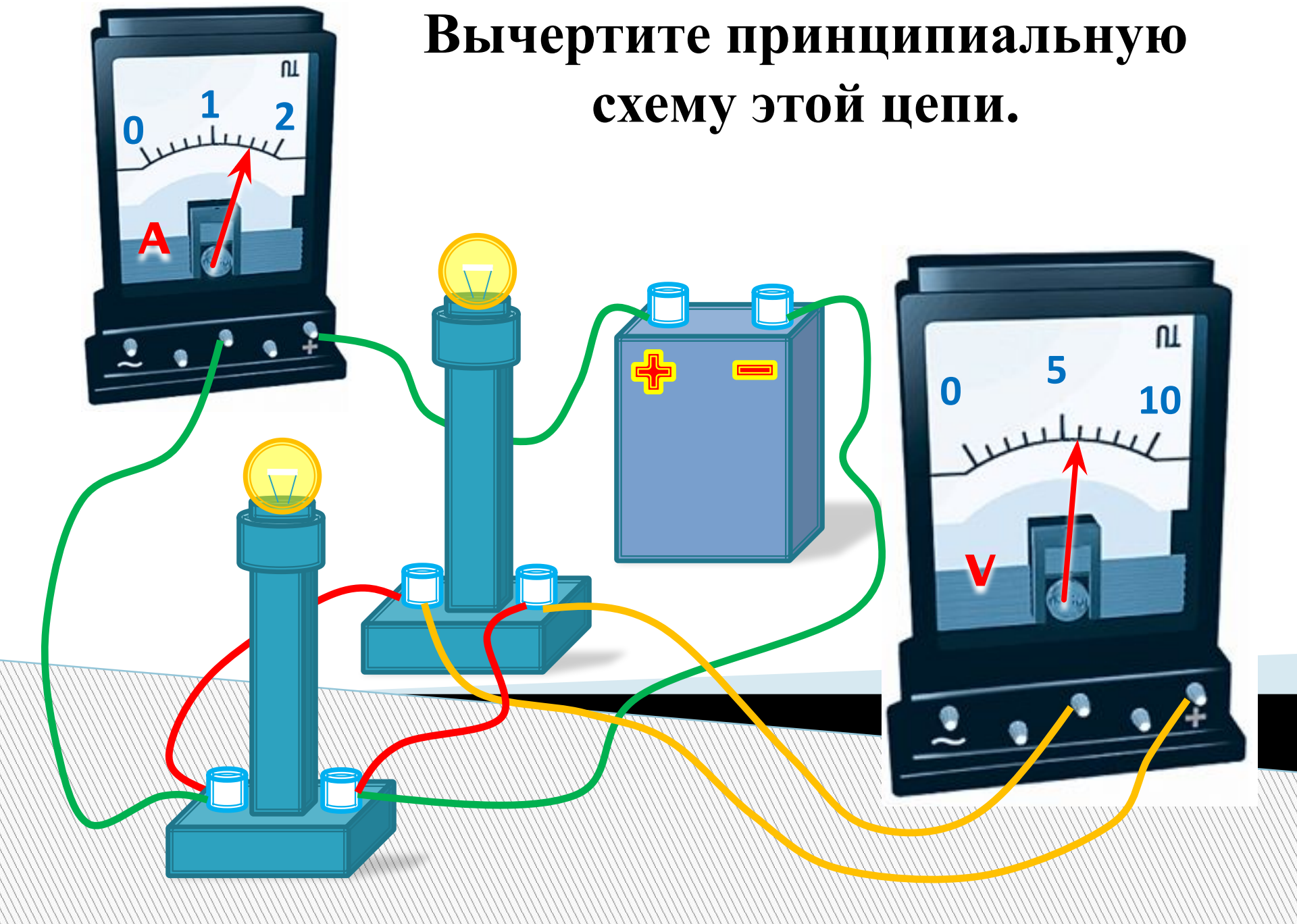

Вычертите принципиальную схему этой цепи.

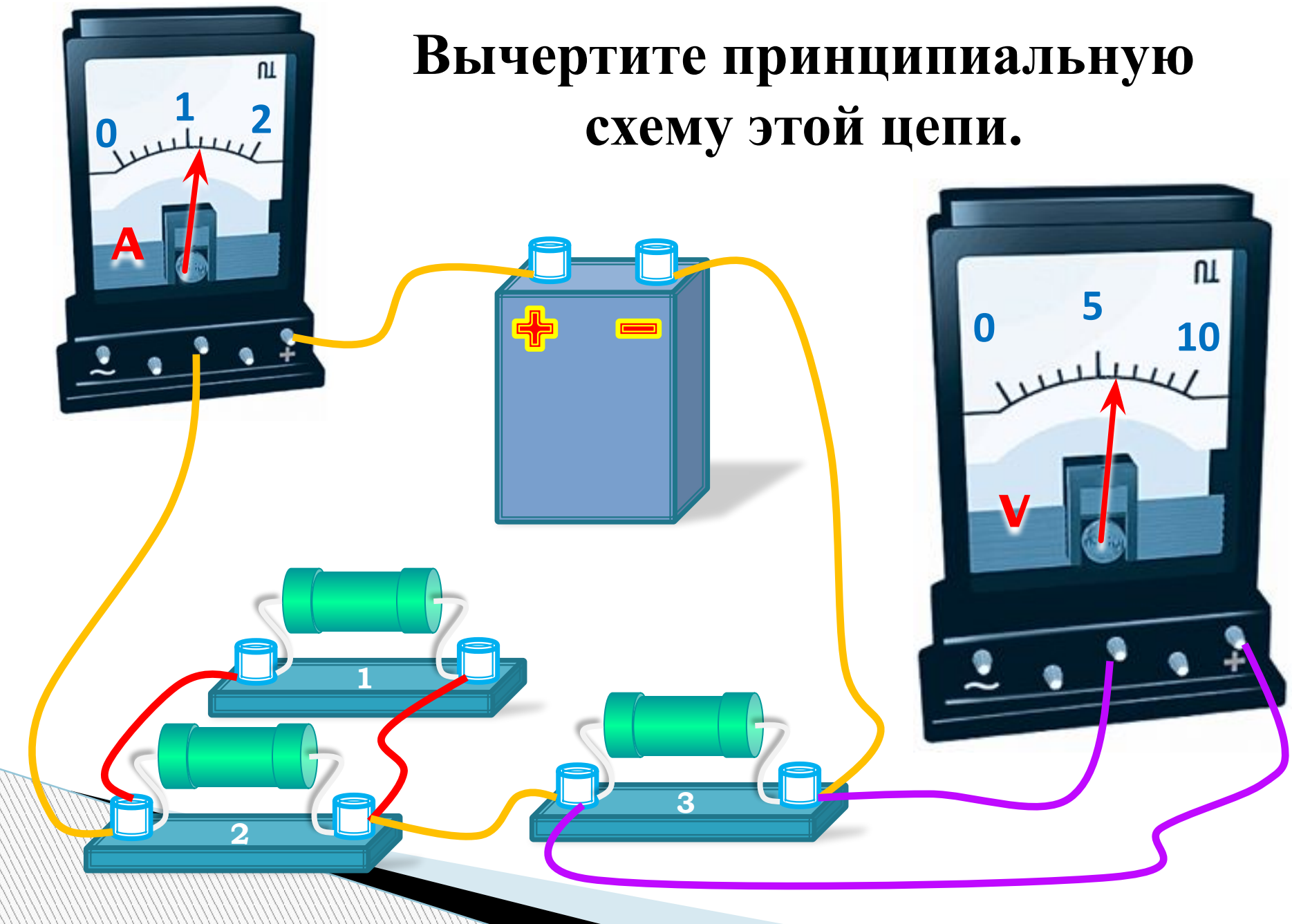

Вычертите принципиальную схему этой цепи.

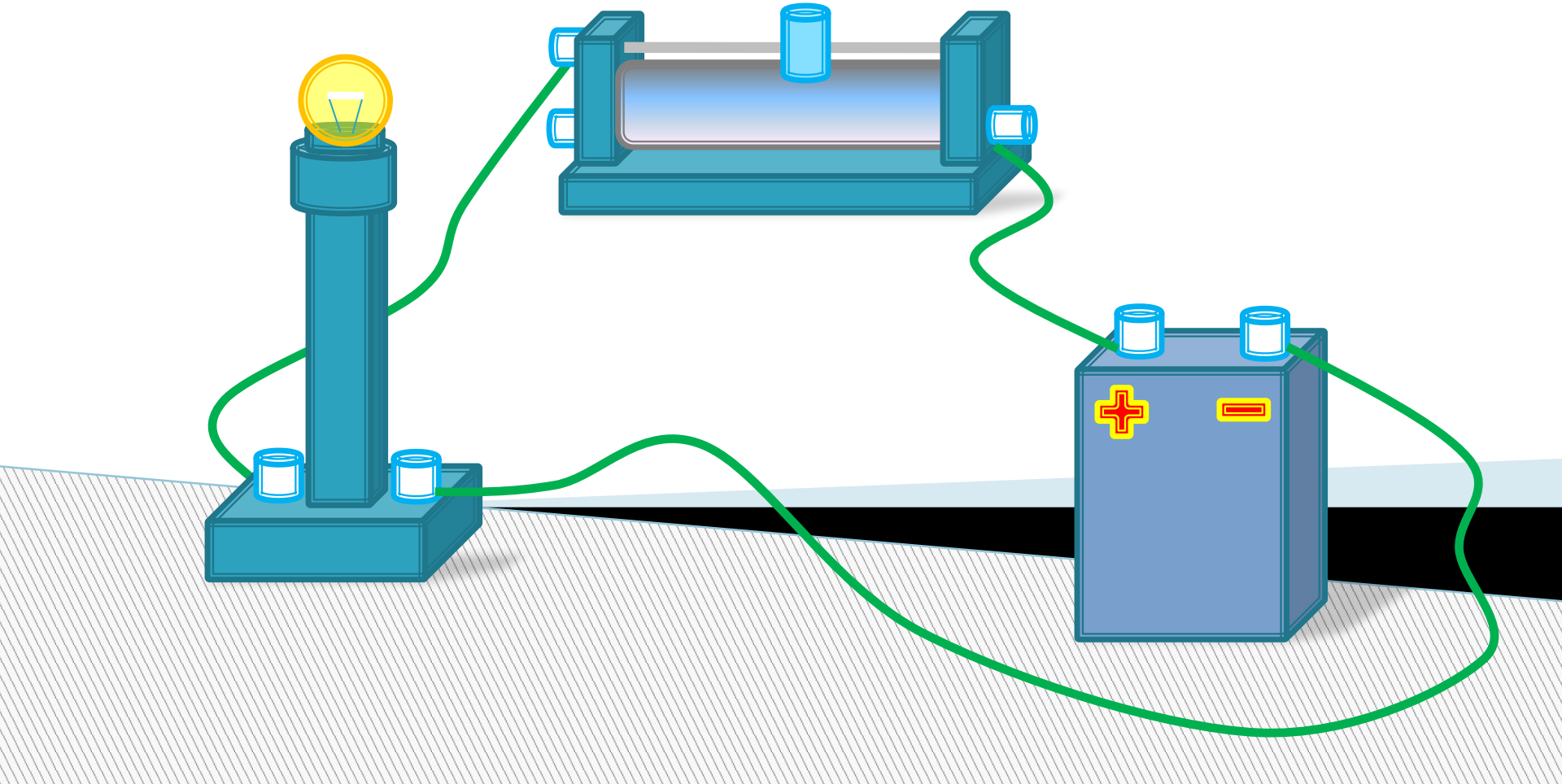

Вычертите принципиальную схему этой цепи.

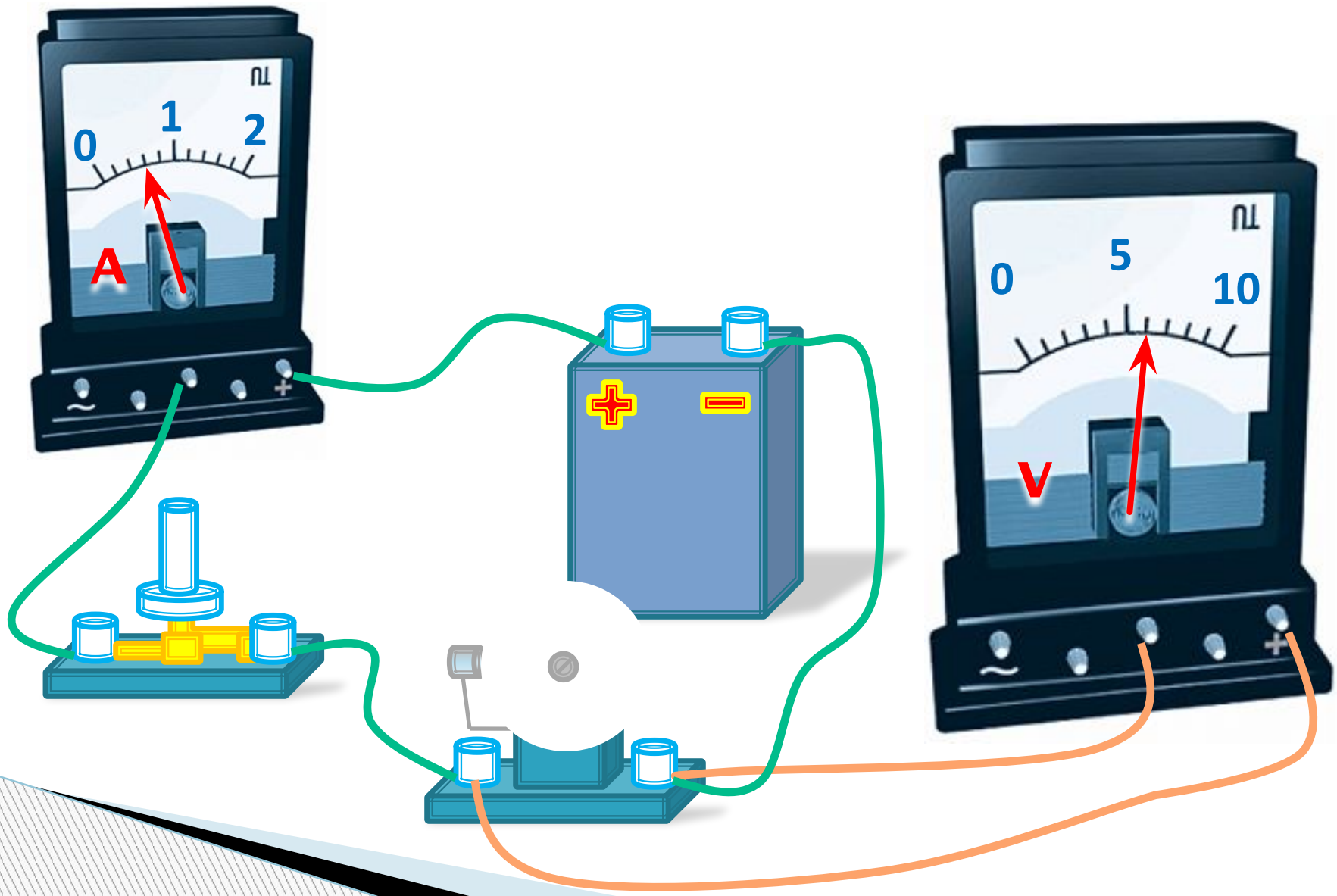

В начало >

Вычертите принципиальную схему.

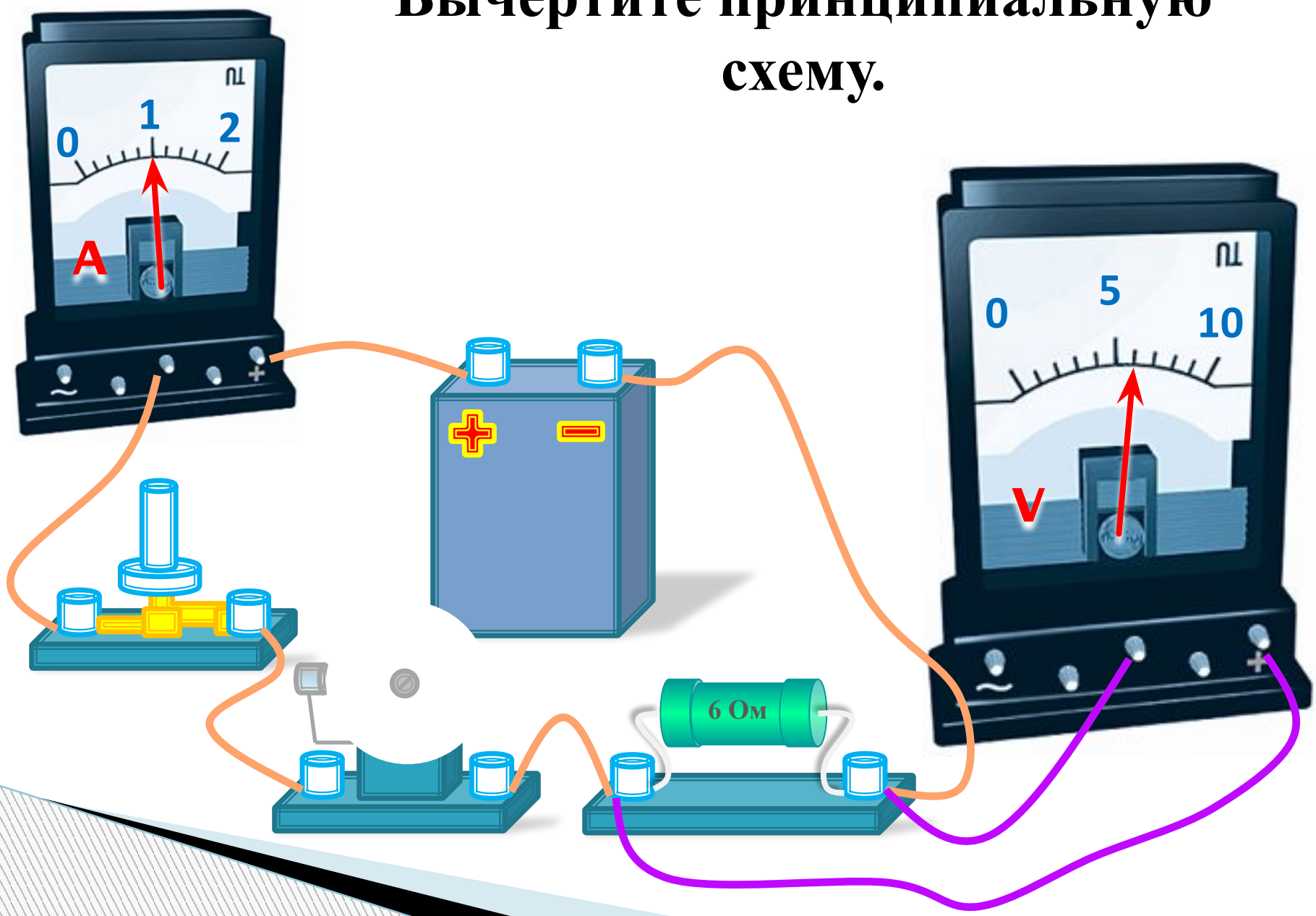

- 1 *Физический диктант «Электрическая цепь и её составные части»*
- 2 *Электрическое сопротивление. Закон Ома для участка цепи.*
- 3 *Параллельное и последовательное соединение проводников*

Электрическое сопротивление. Закон Ома для участка цепи.

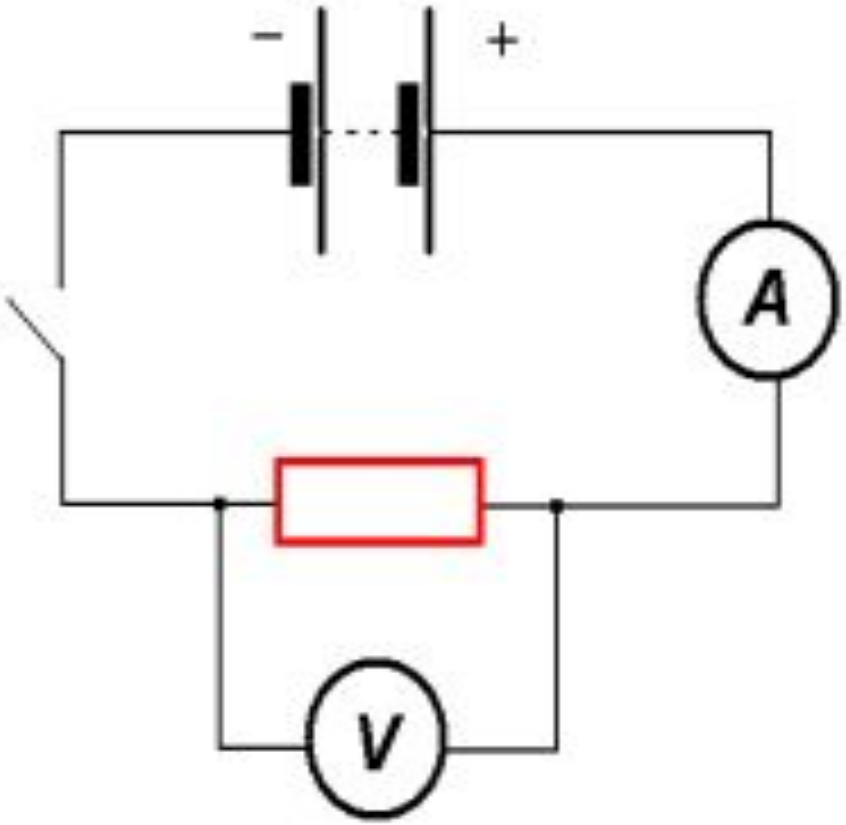

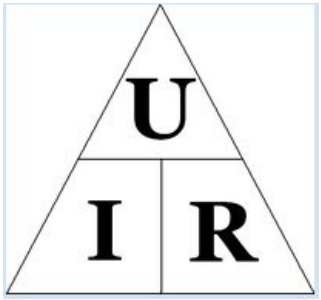

$$I=U/R$$

$$R=\rho l/s$$

R не зависит от U и I

Вопросы по теме

1. Как зависит сила тока в проводнике от напряжения на концах проводника?
2. Какой вид имеет график зависимости силы тока от напряжения?
3. Как на опыте показать, что сила тока в цепи зависит от свойств проводника?
4. Что принимают за единицу сопротивления проводника? Как её называют?
5. В чем причина сопротивления?

Вопросы по теме

6. *КАК ИЗМЕНИТСЯ СИЛА ТОКА НА УЧАСТКЕ ЦЕПИ, ЕСЛИ ПРИ НЕИЗМЕННОМ СОПРОТИВЛЕНИИ УВЕЛИЧИВАТЬ НАПРЯЖЕНИЕ НА ЕГО КОНЦАХ?*
7. *КАК ИЗМЕНИТСЯ СИЛА ТОКА, ЕСЛИ ПРИ НЕИЗМЕННОМ НАПРЯЖЕНИИУВЕЛИЧИТЬ СОПРОТИВЛЕНИЕ УЧАСТКА ЦЕПИ?*
8. *КАК С ПОМОЩЬЮ АМПЕРМЕТРА И ВОЛЬТМЕТРА МОЖНО ИЗМЕРИТЬ СОПРОТИВЛЕНИЕ ПРОВОДНИКА?*

Решите задачи

- **Выразите в Омах значения следующих сопротивлений: 2000 мОм; 0,5 кОм; 10 Мом.**
- **Сила тока в спирали лампы 1 А при напряжении на её концах 2 В. Определите сопротивление спирали.**
- **Рассчитайте силу тока, проходящего по медному проводу длиной 100 м и площадью поперечного сечения 0,5 мм^2 при напряжении 6,8 В. (ρ=0,017 Омхмм^2/м)**

Сопротивление резистора увеличили в 2 раза, а приложенное к нему напряжение уменьшили в 2 раза. Как изменилась сила тока, протекающего через резистор?

1. **уменьшилась в 2 раза**
2. **увеличилась в 4 раза**
3. **уменьшилась в 4 раза**
4. **не изменилась**

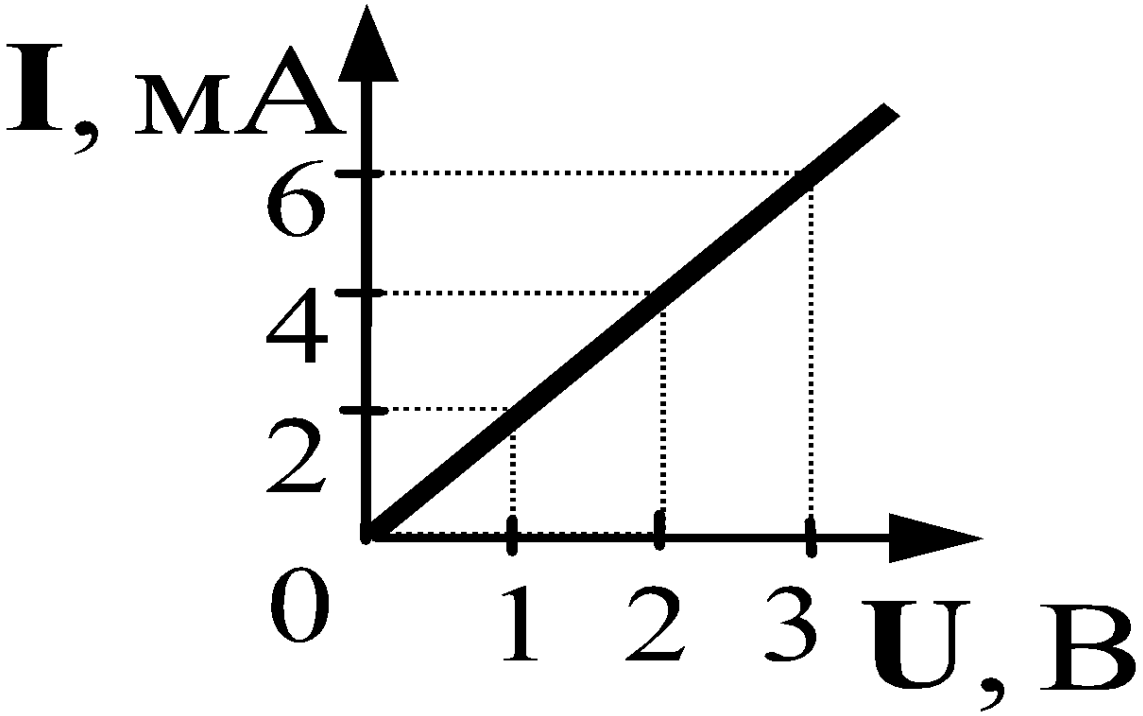

При увеличении напряжения U на участке электрической цепи сила тока I в цепи изменяется в соответствии с графиком (см. рисунок). Электрическое сопротивление на этом участке цепи равно

1. **2 Ом**
2. **0,5 Ом**
3. **2 мОм**
4. **500 Ом**

На рисунке изображен график зависимости силы тока в проводнике от напряжения на его концах. Чему равно сопротивление проводника?

1. **0,125 Ом**
2. **2 Ом**
3. **16 Ом**
4. **8 Ом**

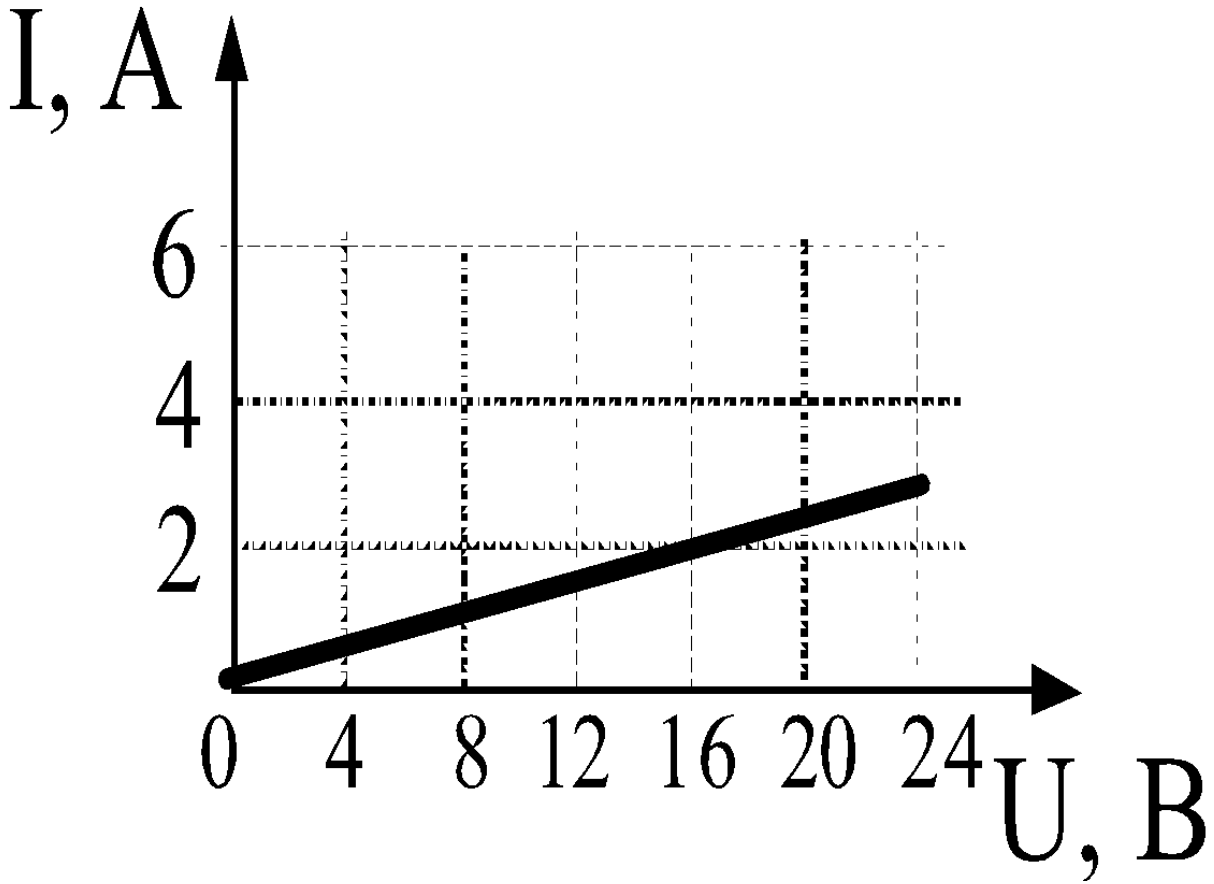

Параллельное и последовательное соединение проводников

При последовательном соединении

- $I_1 = I_2 = I$
- $U = U_1 + U_2 = IR$
- $R = R_1 + R_2$
- …соединение , при котором конец предыдущего проводника соединяется с началом только одного – последующего.

При параллельном соединении

- $U_1 = U_2 = U$
- $I = I_1 + I_2$
- … соединение, при котором все проводники подключены между одной и той же парой точек (узлами).

$$\frac{1}{R} = \frac{1}{R_1} + \frac{1}{R_2}$$

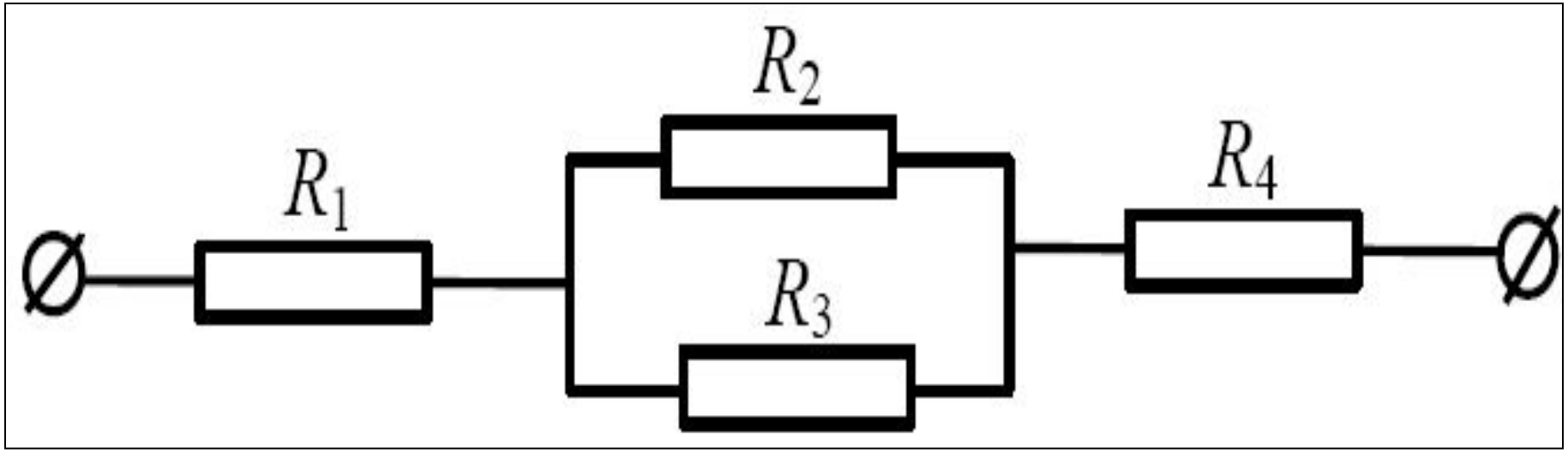

Чему равно общее сопротивление участка цепи, изображенного на рисунке, если $R_1 = 1$ *Ом*, $R_2 = 10$ *Ом*, $R_3 = 10$ *Ом*, $R_4 = 5$ *Ом?*

1. 9 Ом
2. 16 Ом
3. 26 Ом
4. 11 Ом

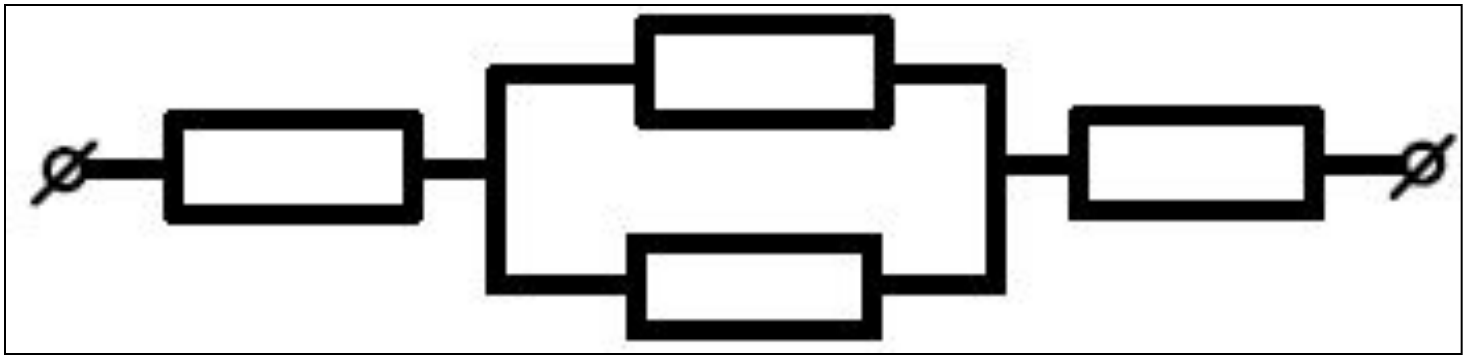

В участке цепи, изображенном на рисунке, сопротивление каждого из резисторов равно 2 Ом. Полное сопротивление участка равно

1. 8 Ом
2. 5 Ом
3. 6 Ом
4. 4 Ом

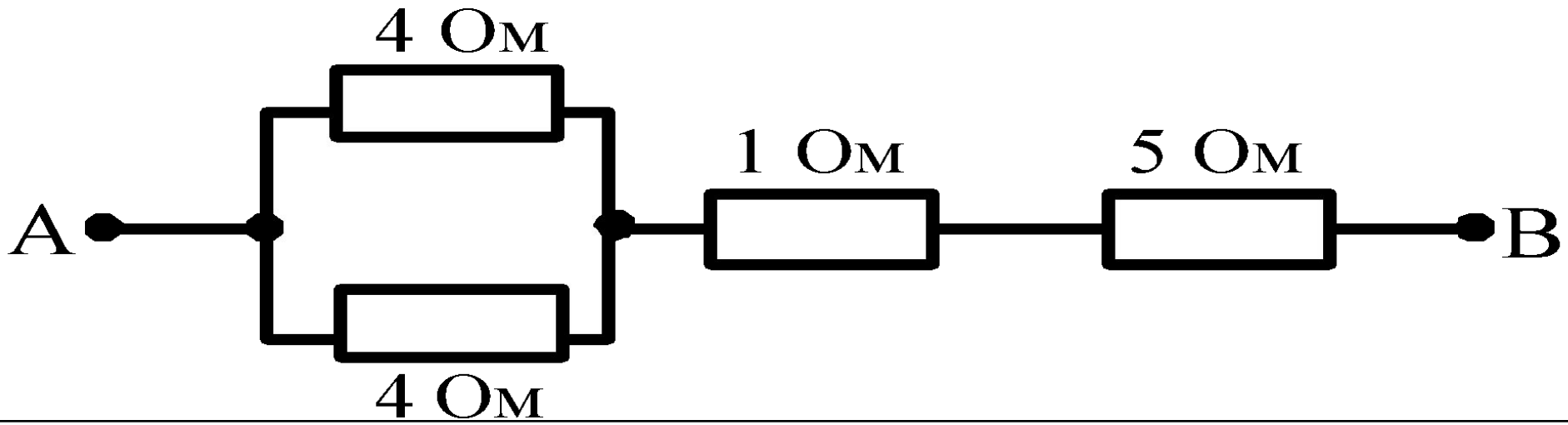

Сопротивление между точками А и В участка электрической цепи, представленной на рисунке, равно

1. 14 Ом
2. 8 Ом
3. 7 Ом
4. 6 Ом

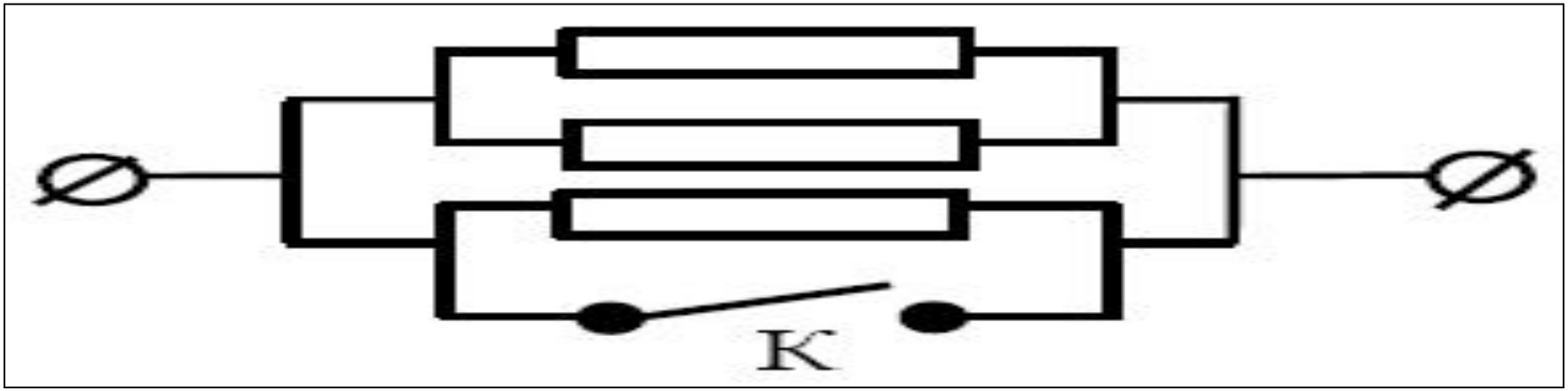

Каким будет сопротивление участка цепи (см. рисунок), если ключ К замкнуть? (Каждый из резисторов имеет сопротивление *R.)*

1. R
2. 2R
3. 3R
4. 0

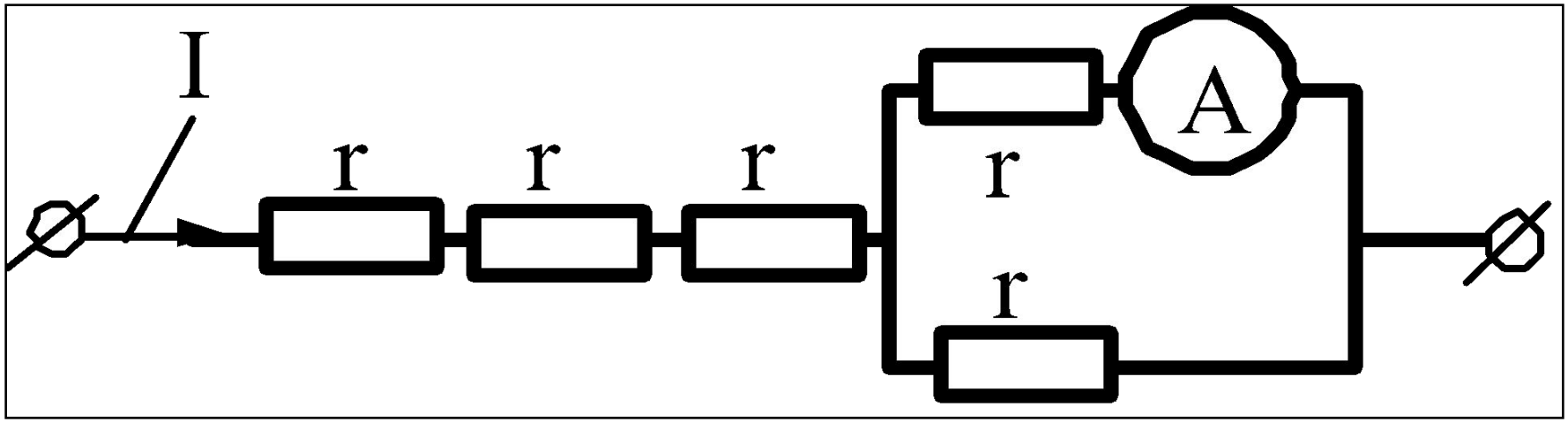

Через участок цепи течет постоянный ток I = 10 А. Какую силу тока показывает амперметр? Сопротивлением амперметра пренебречь.

1. 2 А
2. 5 А
3. 10 А
4. 3 А

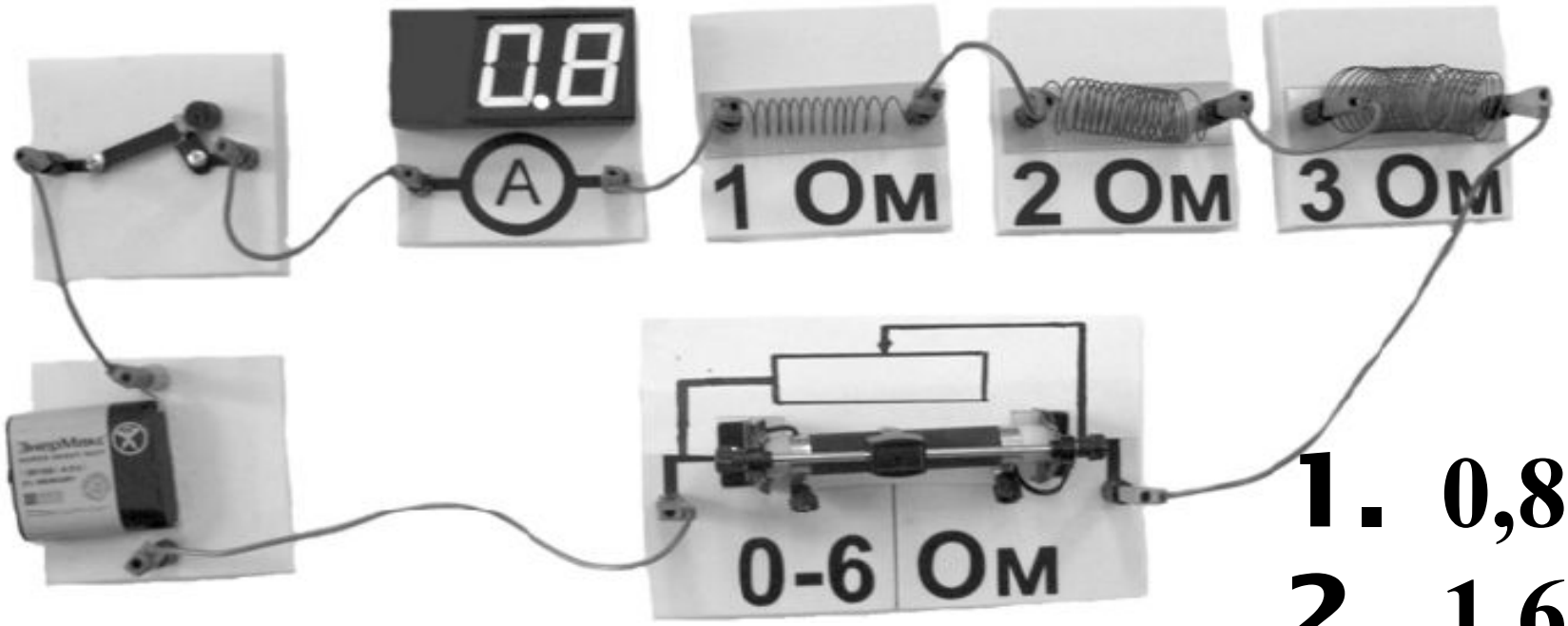

Показания включенного в цепь амперметра даны в амперах. Какое напряжение покажет идеальный вольтметр, если его подключить параллельно резистору 3 Ом?

1. 0,8 В
2. 1,6 В
3. 2,4 В
4. 4,8 В

- 1 *Физический диктант «Электрическая цепь и её составные части»*
- 2 *Электрическое сопротивление. Закон Ома для участка цепи.*
- 3 *Параллельное и последовательное соединение проводников*

Prezentacii.com