Тема:

Графический способ решения систем уравнений

Укажите 3 любые решения уравнения:

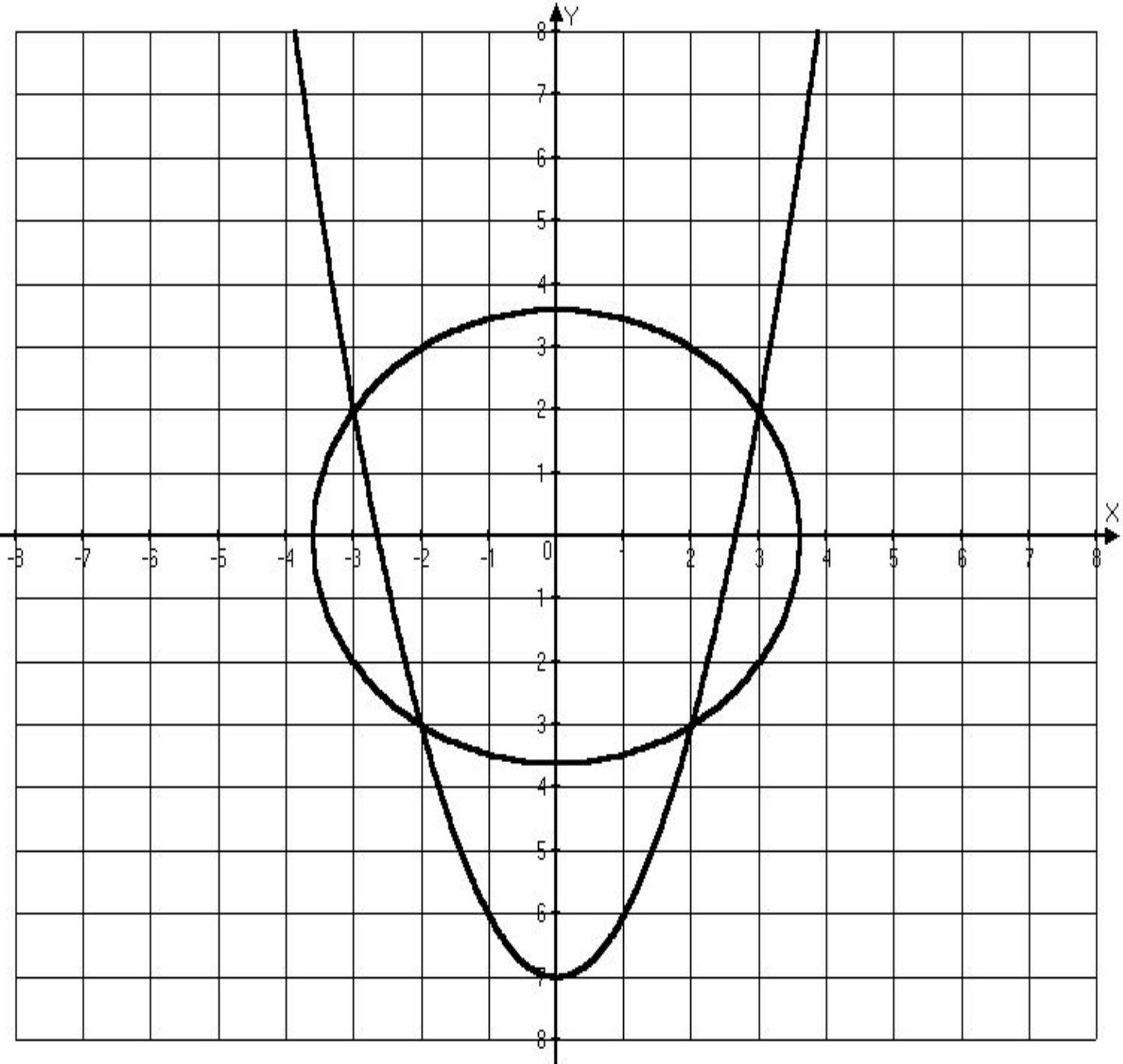

- а) $xy=4$;
- б) $(x-1)(x-2)=0$;
- в) $y=x$.

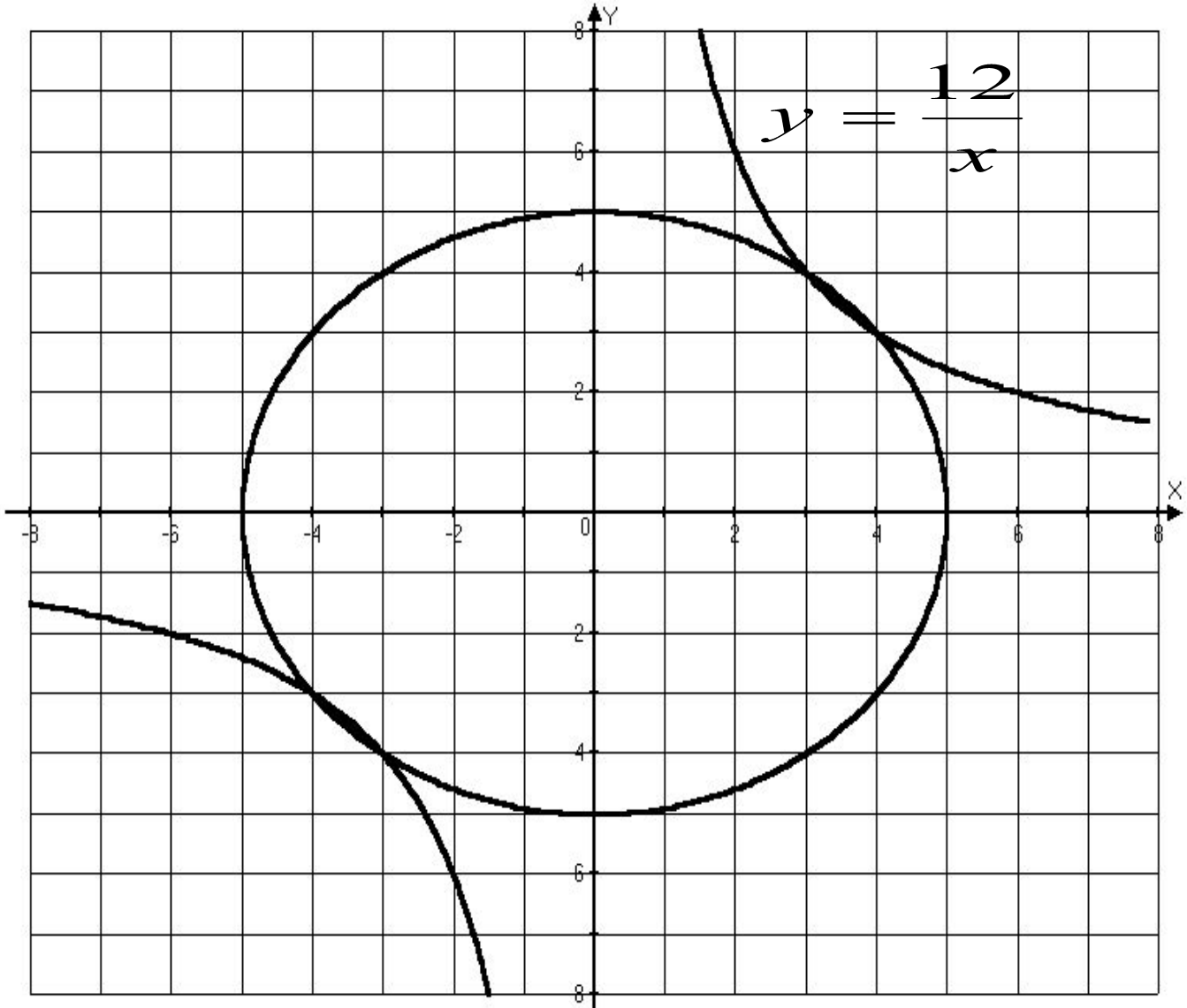

Точка пересечения окружности с положительным направлением оси OX имеет координаты (√13; 0)

а) (4;3) (3;4);

в) (4;3) (3;4) (-3;-4) (-4;-3);

г) (3;4) (-3;-4) (-4;-3);

б) (4;3) (3;4) (-3;4) (-4;3);

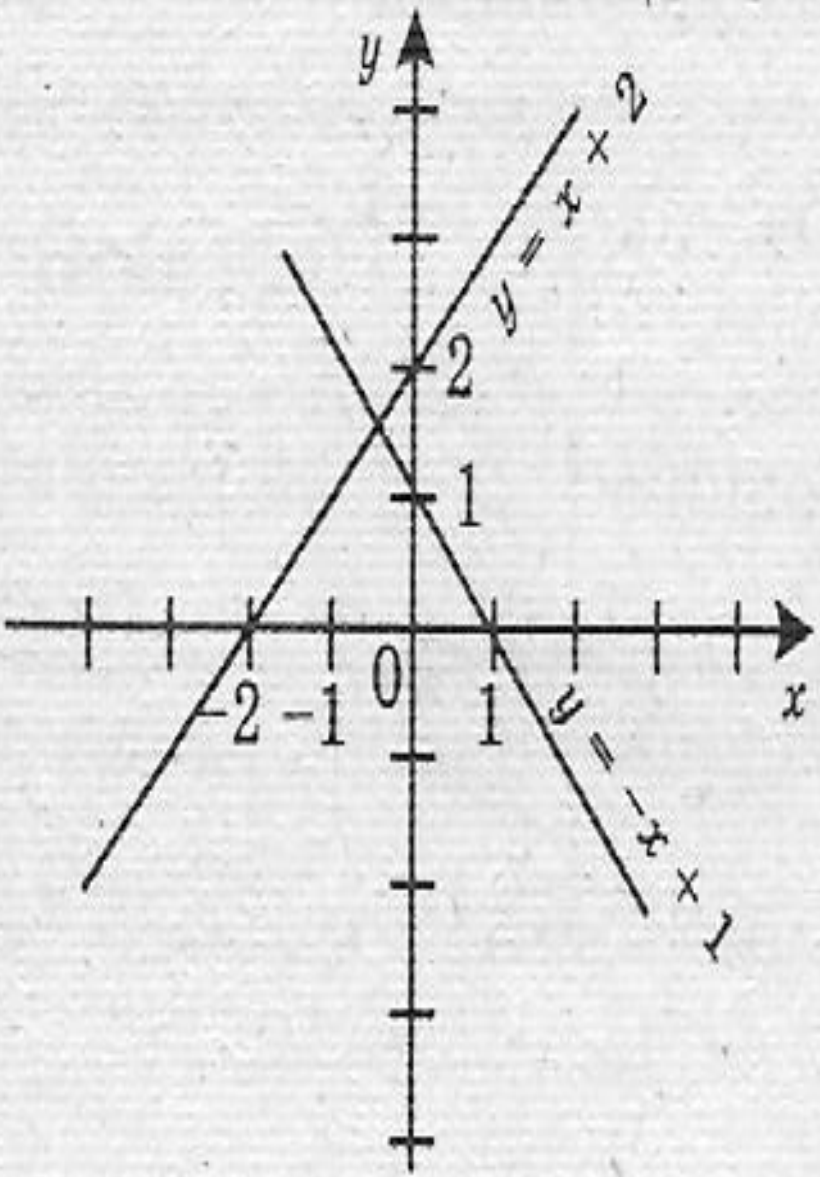
y
x
2
1
-2
-1
0
1
y = x + 2
y = -x + 1

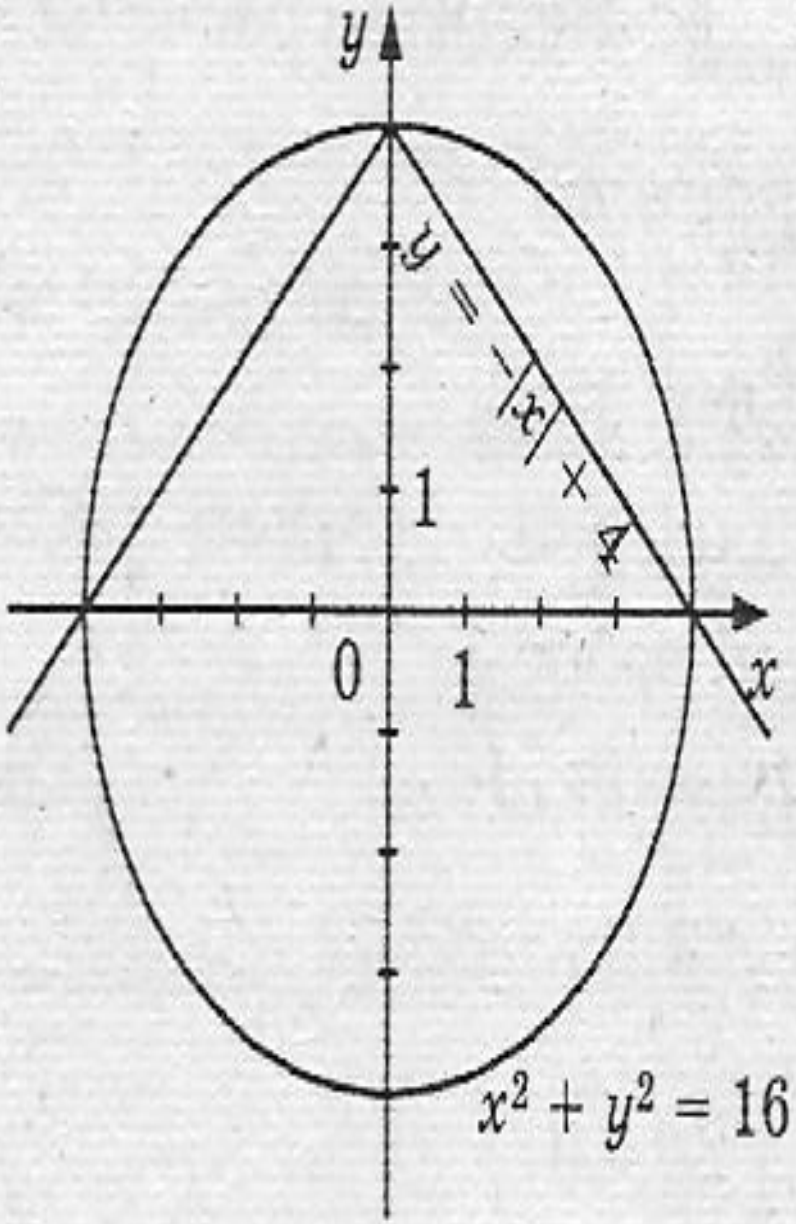
y
x
1
0
1
y = -|x| + 4
x² + y² = 16