Тема урока:

Перпендикулярные прямые в пространстве. Решение задач.

«Умение решать задачи- практическое искусство, подобное плаванию, или игре на фортепиано: этому можно научиться, лишь подражая образцам или постоянно тренируясь…»

Д.Пойа

Восстановите правильную последовательность в доказательстве леммы.

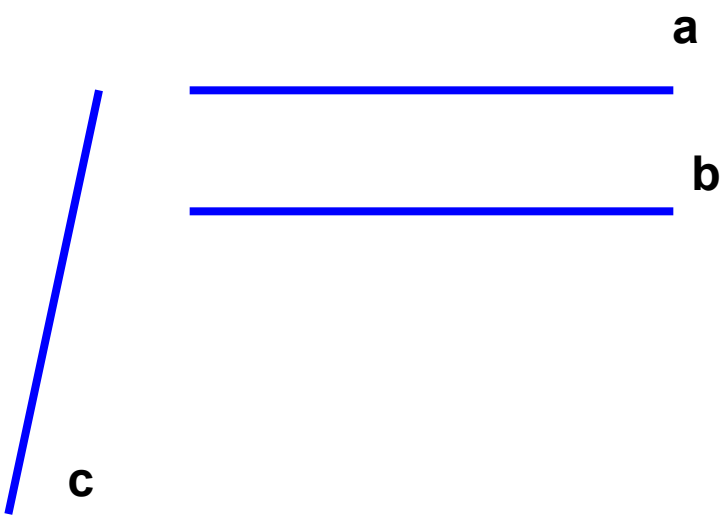

1. По условию леммы b II a, а по построению a II MA, поэтому b II MA.
2. Таким образом, прямые b II MA и c II MC, $\angle AMC = 90^0$, тогда $b \perp c$
3. Пусть a II b и $a \perp c$
4. Через произвольную точку M пространства не лежащую на данных прямых проведём MA II a и MC II c.
5. Докажем, что $b \perp c$
6. Так как MA II a и MC II c, то $\angle AMC = 90^0$

Дом. задание
№ 119 а)

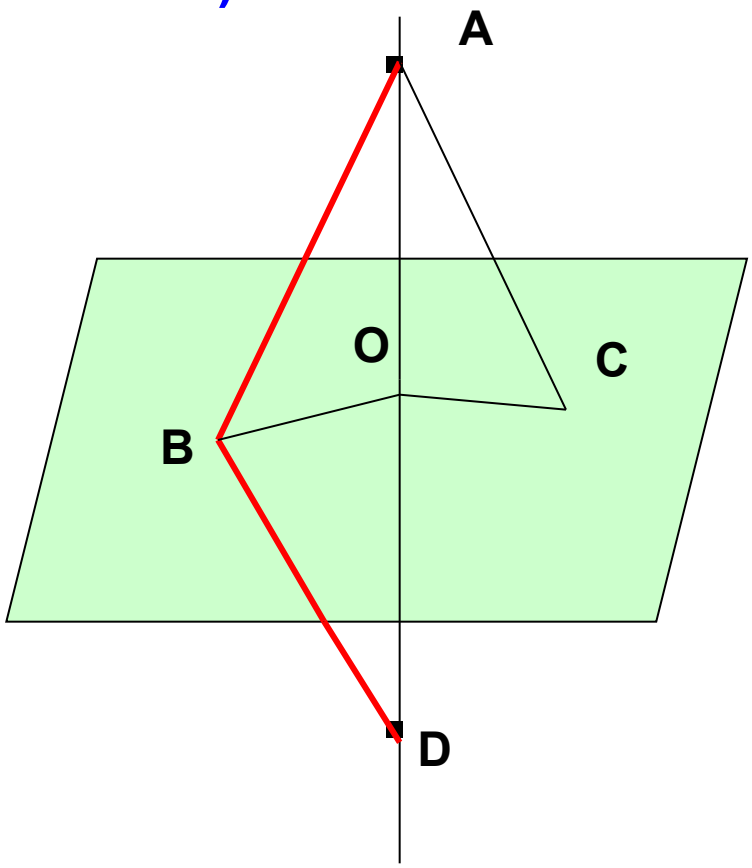

$Дано: OA \perp (OBC),$

$т.O\text{-}середина\ AD$

$Доказать: AB = DB$

$Док-во: 1) OA \perp OB\ (т.к. \quad \ldots \quad)$

$2) OA \perp OB\ ,\ AO = OD$

$следовательно\ \ OB - \ldots \quad к\ отрезку\ AD$

$Значит,\ AB = BD$ ч.т.д.

Решение задач.

№1

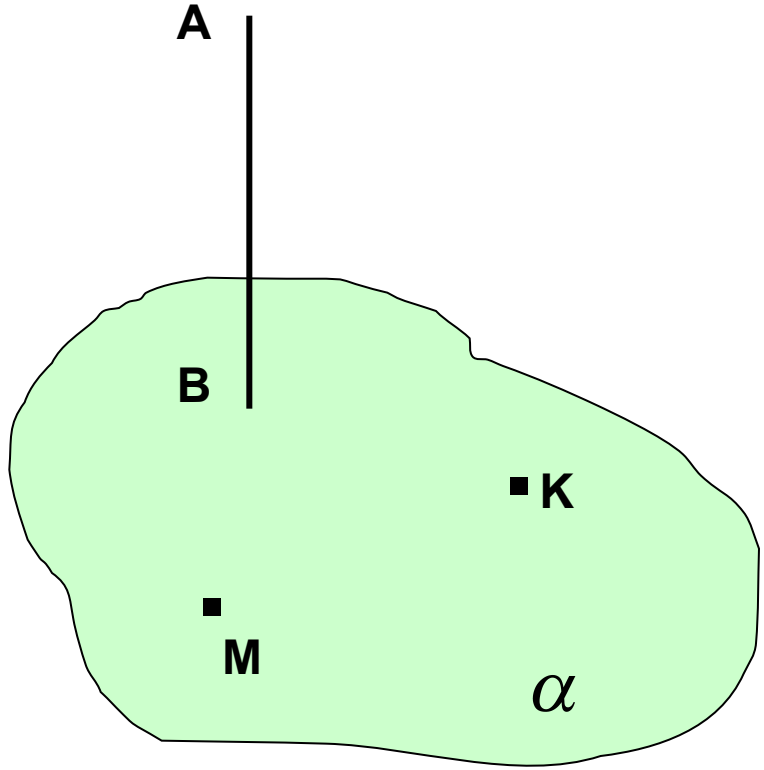

$$Дано: AB \perp \alpha$$

$$т.M \in \alpha, K \in \alpha$$

$$Доказать: AB \perp MK$$

№117

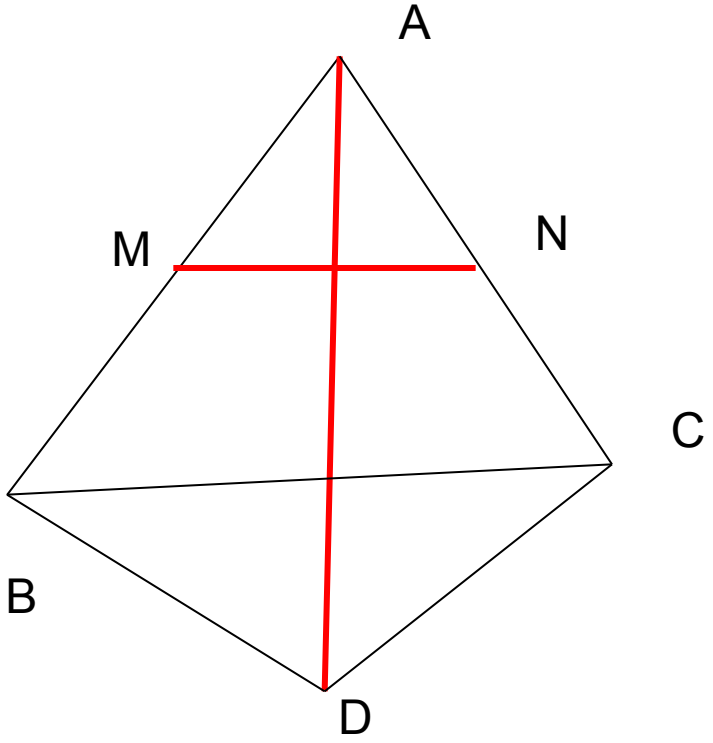

$Дано: ABCD - тетраэдр$

$BC \perp AD,$

т.M и N - $середины\ \ AB\ \ и\ AC$

$Доказать: DA \perp MN$

№2

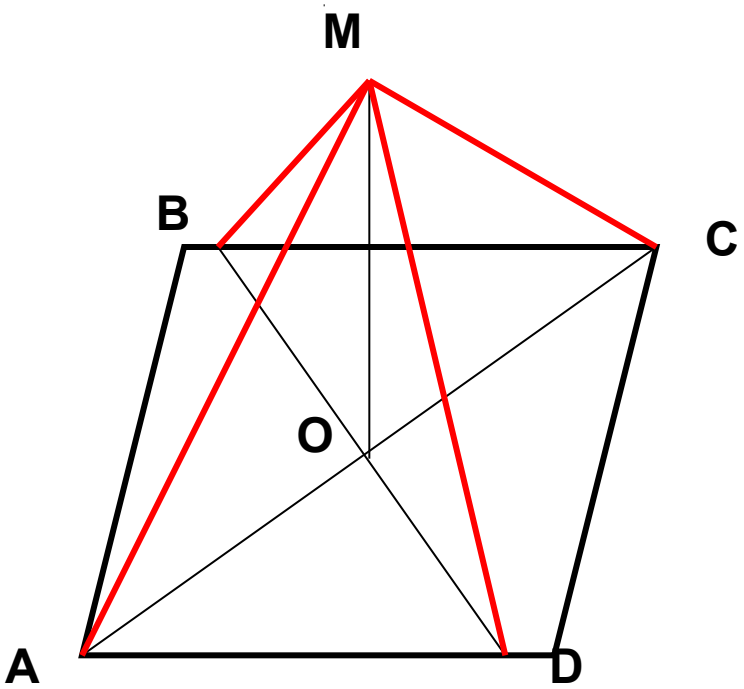

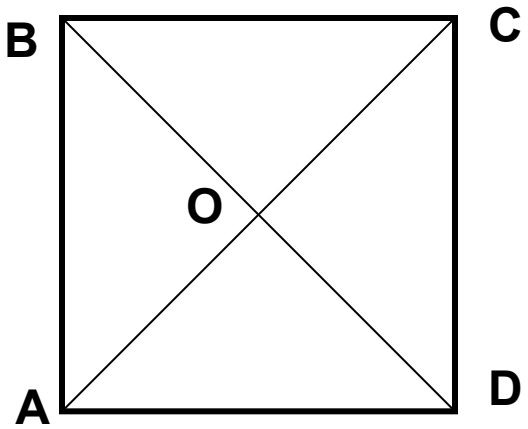

$Дано: ABCD - квадрат$

$т.O - т.пересечения\ диагоналей$

$MO \perp (ABCD)$

$Доказать: MA = MB = MC = MD$

№121

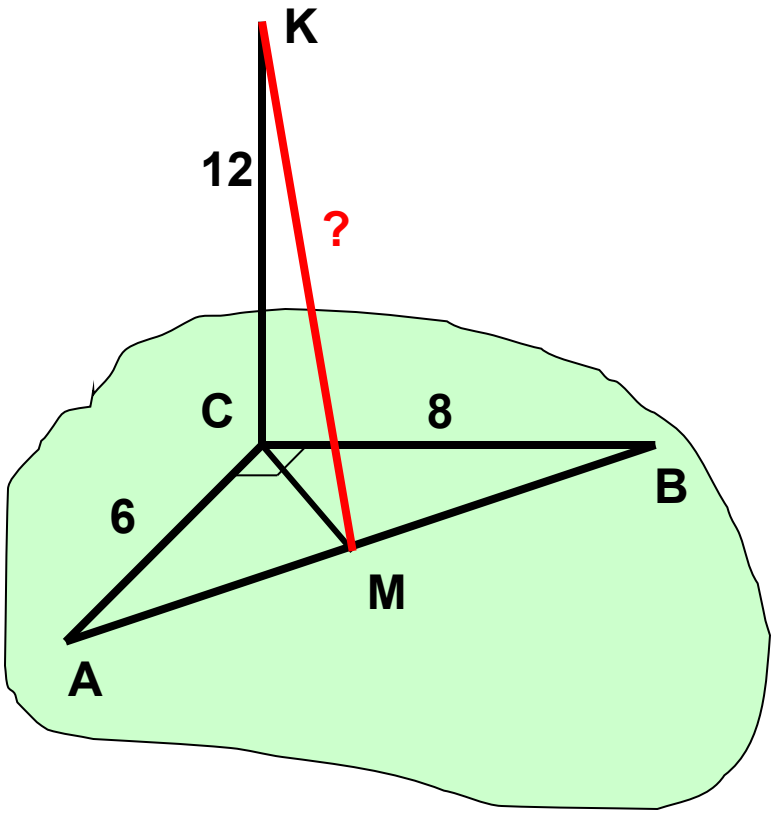

$Дано: \Delta ABC, \angle C = 90^0$

$AC = 6см, CB = 8см$

$CM - медиана\ \Delta ABC$

$CK \perp (ABC), CK = 12см$

$Найти: KM - ?$

Тест.

1) Прямая **a** не перпендикулярна прямой **b**, лежащей в плоскости α. Прямая **a** и плоскость α:

а) перпендикулярны б) не перпендикулярны

2) Прямая, перпендикулярная плоскости, пересекает эту плоскость:

а) утверждение верно б) утверждение неверно

3) Прямая **b** перпендикулярна плоскости, в которой лежит прямая **c.**

а) прямые c и b перпендикулярны

б) прямые c и b не перпендикулярны

4) Две прямые, перпендикулярные к одной прямой, параллельны.

а) утверждение верно б) утверждение неверно

5) Прямая a не перпендикулярна плоскости, а прямая **b** перпендикулярна к этой плоскости. Прямые **a** и **b:**

а) не могут быть параллельными

б) могут быть параллельными.

«Если вы хотите научиться плавать, то смело входите в воду, а если хотите научиться решать задачи, то решайте их».

Д.Пойа