# Четырехугольники

9 класс

Учитель математики Щедрина Р.Н.  ОГОУ «Орловская общеобразовательная школа – интернат V вида»
2010г

# Цели урока

- Систематизировать и обобщить знания учащихся.
- Проверить уровень усвоения темы.
- Формировать умения применять знания к решению задач.
- Привить интерес к предмету.

# Ход урока

- Организационный момент.
- Математический диктант.
- Решение задач.
- Игра «Догонялки»
- Задание на дом.
- Самостоятельная работа.
- Подведение итогов.

# Организационный момент

1.Мы закончили изучение темы: «Четырехугольники». Сегодня еще раз вспомним определения и свойства известных вам фигур.

И расскажу я вам сказку. Сказки бывают волшебные, а наша еще и полезная. Почему, потом поймете. Вы будете помогать мне. Как называется сказка, вы должны угадать.

Жил был вот такой четырехугольник 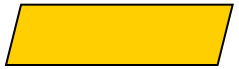

Звали его Параллелограмм.

Давайте вспомним определение и свойства Параллелограмма.

2.Ходил Параллелограмм по свету, и стало тяготить его одиночество: ни побеседовать задушевно не с кем, ни потрудиться в хорошей дружной компании. А уж, какое веселье одному? Весело бывает только с друзьями, и решил Параллелограмм поискать родственников.

- Ежели встречу родственника, то я сразу узнаю его, - думал Параллелограмм, - ведь он на меня должен быть чем-то похож.

Однажды встречает он на пути такую фигуру 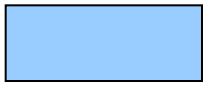

Стал Параллелограмм к ней приглядываться, что-то знакомое, родное увидел он в этой фигуре, и спросил он тогда:

- Как тебя зовут, приятель?

- Называют меня Прямоугольником.

Давайте вспомним определение и свойства Прямоугольника.

Обрадовались фигуры, что нашли друг друга. Стали теперь они вдвоем жить-поживать, вместе трудиться, вместе веселиться и по белу свету шагать. Вот отдыхают они на опушке леса и видят: выходит из-за кустарника какие-то фигуры и направляются прямо к ним.

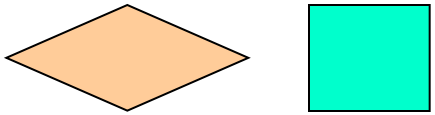

А вид они имели такой:

-Кто же вы?

-Да мы же родственники! - воскликнул Параллелограмм.

Как же мы теперь озаглавим эту сказку?

А теперь Параллелограмм, Прямоугольник, Ромб, Квадрат загадают вам загадки. Постарайтесь их отгадать.

# Параллелограмм

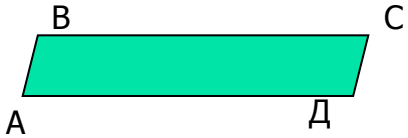


**Определение:** АВСД- четырёхугольник, АВ||СД, ВС||АД

АВСД- параллелограмм

*Свойства и признаки*

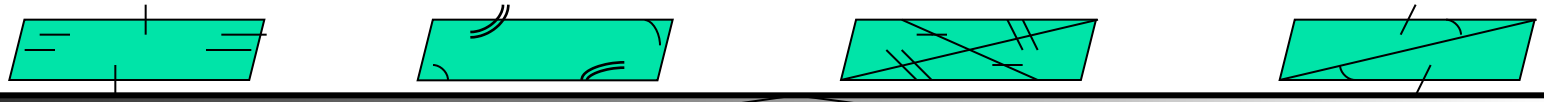

## Прямоугольник

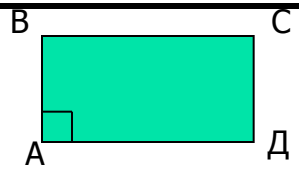


**Определение:**
АВСД- параллелограмм,
‹А=90°

АВСД- прямоугольник

*Свойства*

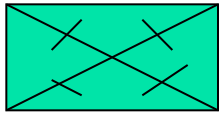

## Ромб

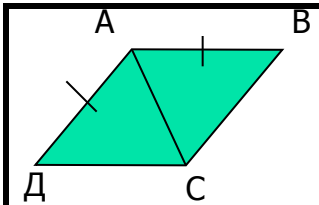


**Определение:**
АВСД- параллелограмм,
АВ=АД

АВСД- ромб

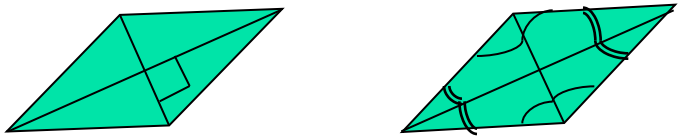

*Свойства*

## Квадрат

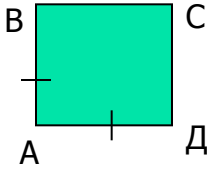


**Определение:**
АВСД- прямоугольник,
АВ=АД

АВСД- квадрат

*или*

**Определение:**
АВСД- ромб,
‹А=90°

АВСД- квадрат

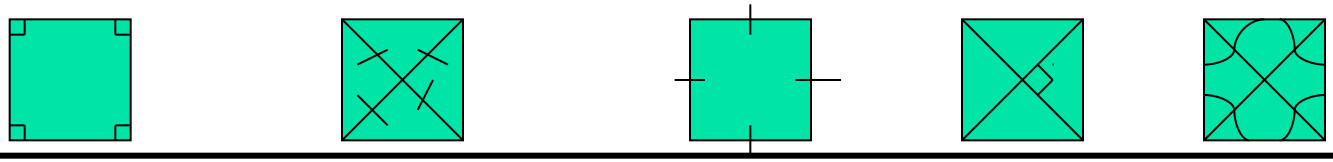

*Свойства*

# Математический диктант

1.Верно ли, что каждый параллелограмм является ромбом?

2.Является ли прямоугольником параллелограмм, у которого есть прямой угол?

3.Если две стороны четырёхугольника параллельны, а две другие нет, то он является трапецией?

4.Диагонали квадрата являются биссектрисами его углов?

5.У ромба и параллелограмма диагонали перпендикулярны?

6.Диагонали параллелограмма 5см и 5см. Является ли этот параллелограмм прямоугольником?

Ответ:

1.нет
2.да
3.да
4.да
5.нет
6.да

# Загадка Параллелограмма

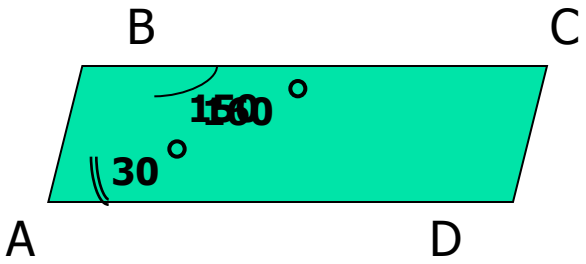

Найди ошибку!

Решение

Т.К ABCD- параллелограмм (по условию), то BC || AD(по определению),

‹ A и ‹ B – внутренние односторонние углы при параллельных прямых BC и AD, секущей AB (по определению),

‹ A + ‹ B = 180 °(по свойству)

Подсказка

# Загадка Прямоугольника

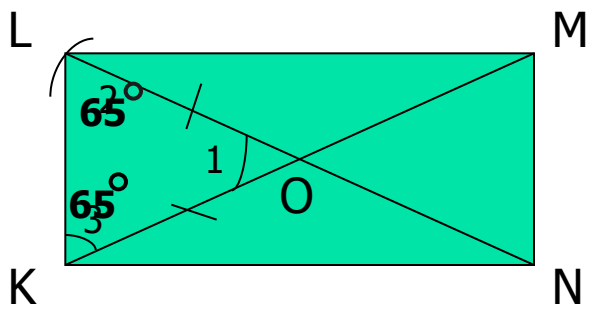

‹1 = 50°

Найти: ‹2, ‹3.

Подсказка

LN ? KM ?  LO ? KO ?

Δ LOK ?

‹2 ? ‹3 ?

‹1 + ‹2 + ‹3 = ?  ‹2 + ‹3 = ?

Решение

Т.к. LMNK – прямоугольник (по условию),

LN = KM,  LN ∩ KM = O, KO = OM = LO = KO (по свойству),

Δ LOK–равнобедренный с основанием KL(по определению),

то ‹2 = ‹3 (по свойству)

‹1 + ‹2 + ‹3 = 180°(по свойству),

‹2 + ‹3 = 130°,

‹2 = ‹3 = 65 °

Подсказка

# Загадки Ромба

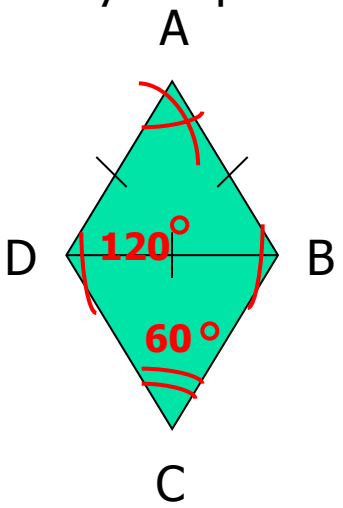

BD = AB

Найти углы ромба

Подсказка

AB ? AD ?

Δ ADB

‹1 ? ‹2 ? ‹3 ?

Решение

Δ ADB-равносторонний(по опр.), ‹ 1+‹2+‹3= 180°(по свойству),значит,‹1=‹2=‹3=60 °

Т.к. ABCD – ромб (по условию), а диагонали ромба являются биссектрисами его углов(по свойству), то ‹ A = ‹ C = 60 °и ‹ B = ‹ D = 120 °(по свойству)

Подсказка

# Загадка Квадрата

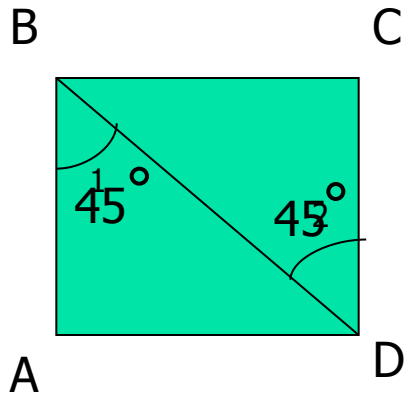

Найти: ‹ 1,‹ 2.

Решение

Т.к. ABCD – квадрат (по условию), ‹ B = ‹ D = 90°(по определению), диагонали квадрата являются биссектрисами его углов (по свойству), то ‹ 1 = ‹ 2 = 45°(по определению).

Подсказка

# Молодцы, ребята, справились с задачами!

- О каком четырёхугольнике в сказке не упоминалось? Почему?

# Загадка Трапеции

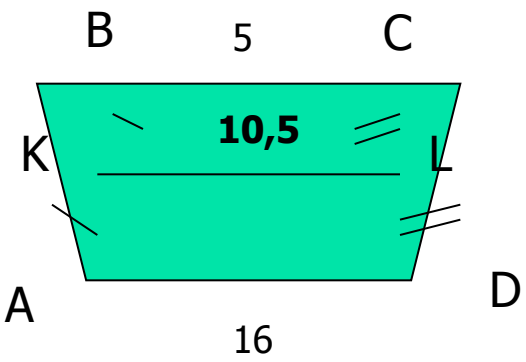

A

BC=5см

AD=16см

KL-?

Решение

Т.к. AK=KB, CL=LD (по условию),

то KL- средняя линия трапеции (по определению),

KL=(5+16):2=10,5(см) (по свойству)

# Игра «Догонялки»

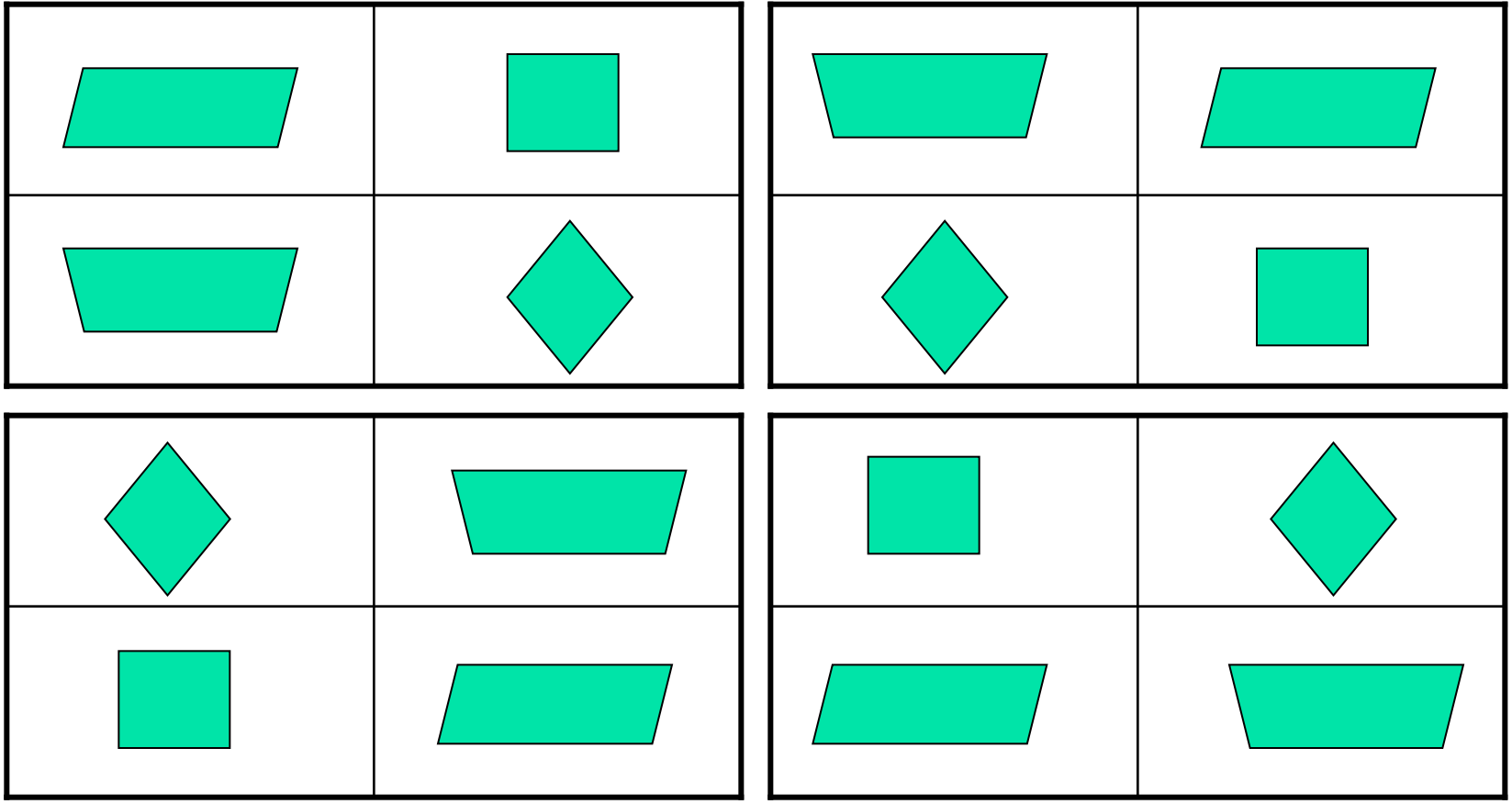

# Самостоятельная работа

1.Чем отличаются свойства диагоналей прямоугольника от ромба?

| Прямоугольник | Ромб |
|---|---|
| 1)… равны | 1) - |
| 2)- | 2)… перпендикулярны |
| 3)- | 3)… |

2.

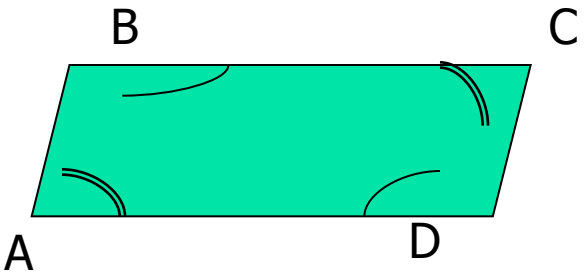

Сумма двух углов параллелограмма 120 °. Найти углы параллелограмма.

Решение

‹ A + ‹ C = 120 ° (по условию)

‹ A = ‹ C = 60 ° (по свойству)

‹ B = ‹ D = 120 ° (по свойству)

# Спасибо за урок!

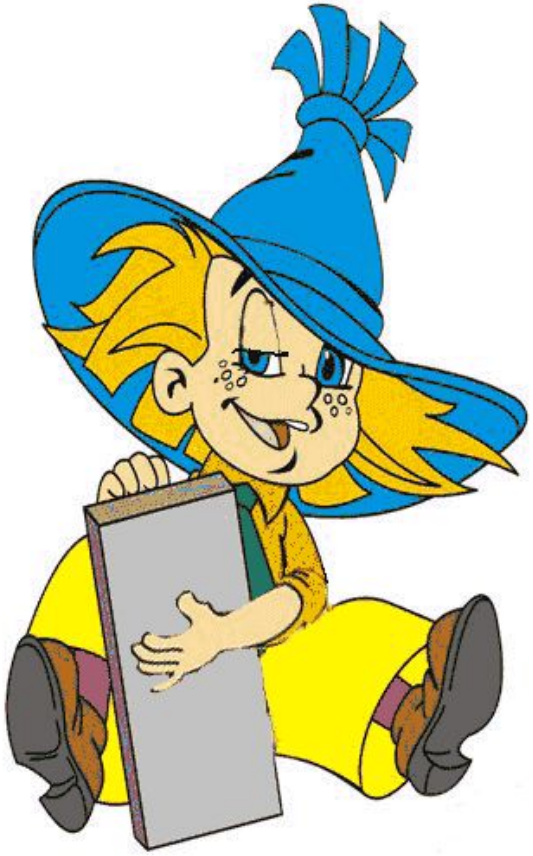

# Литература


- Газета «Математика».- Изд.: Первое сентября, 2000-2007.