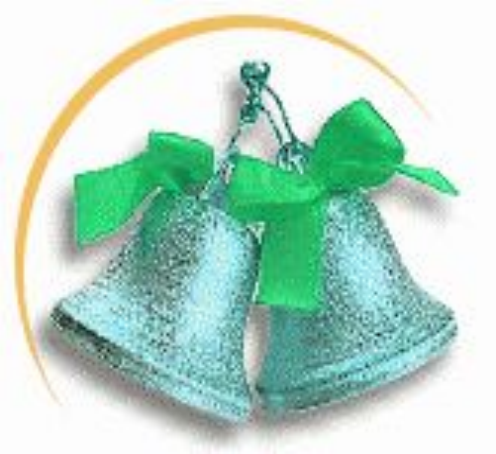

Долгожданный дан звонок,
Начинается урок !
-Ну-ка проверь, дружок,
Ты готов начать урок ?
Всё ли на месте,
Всё ли в порядке.
Ручка , книжка и тетрадка ?
Все ли правильно сидят?
Все внимательно глядят ?
Каждый хочет получать
Только лишь отметку «5».

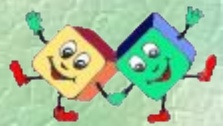

10.10.07

Вычисления с многозначными числами

Урок в 5 классе

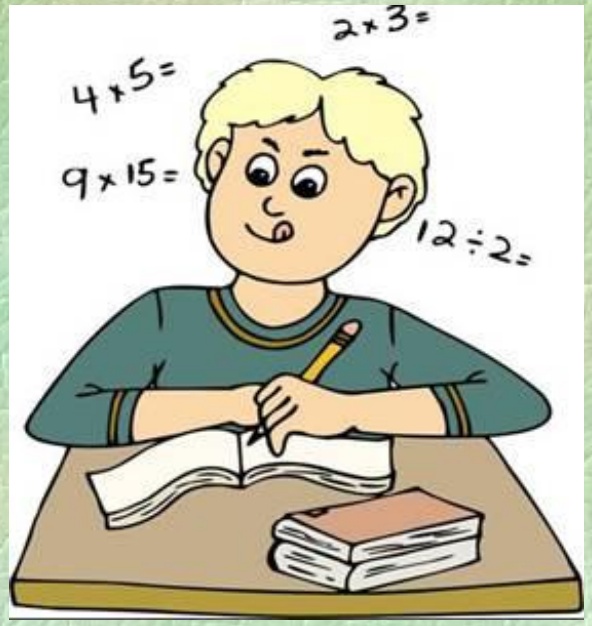

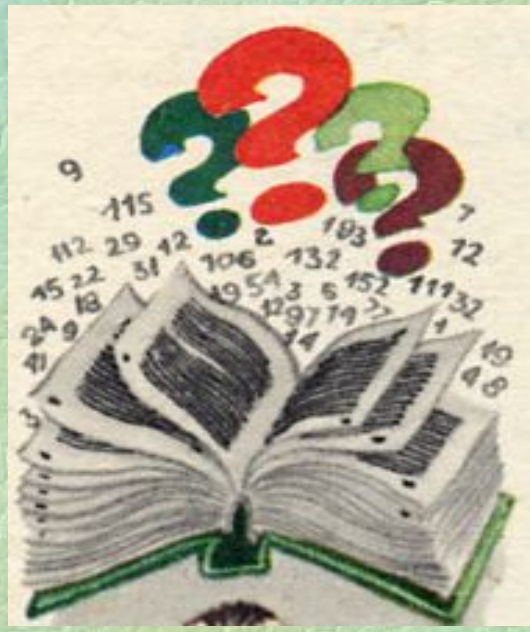

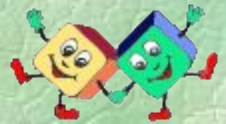

Разминка.

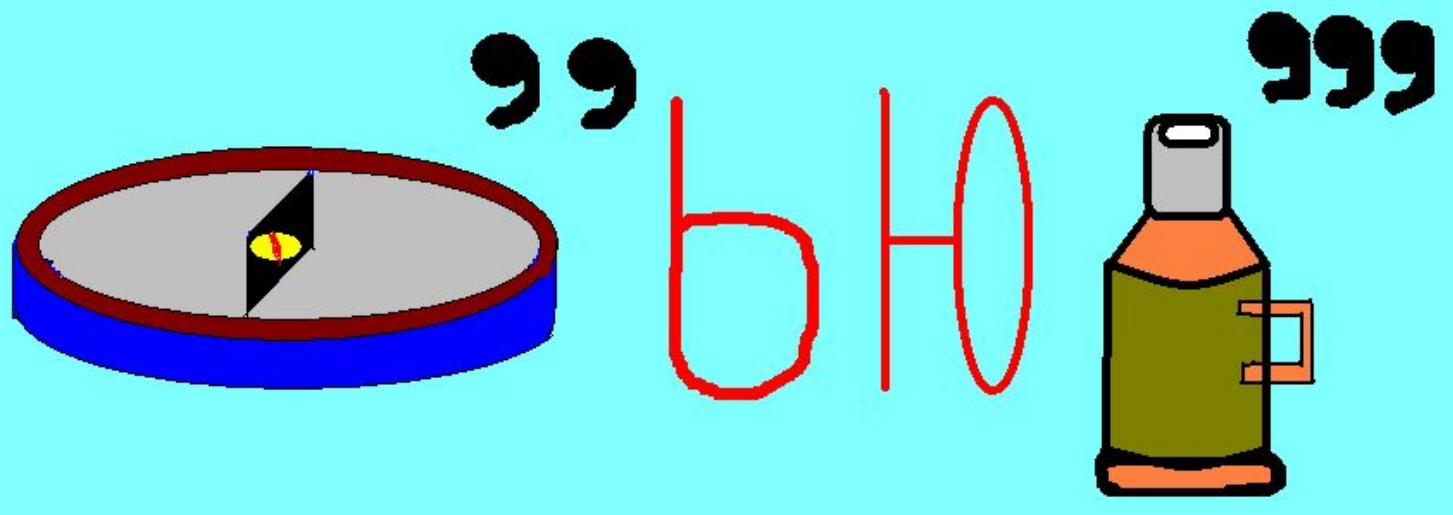

Отгадайте ребус:

КОМПЬЮТЕР.

Молодцы! Вы правильно отгадали ребус.

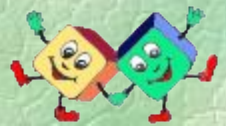

Эта умная машина поможет нам
интересно и увлекательно провести урок .

Устный счет

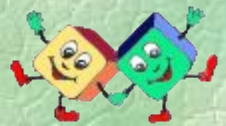

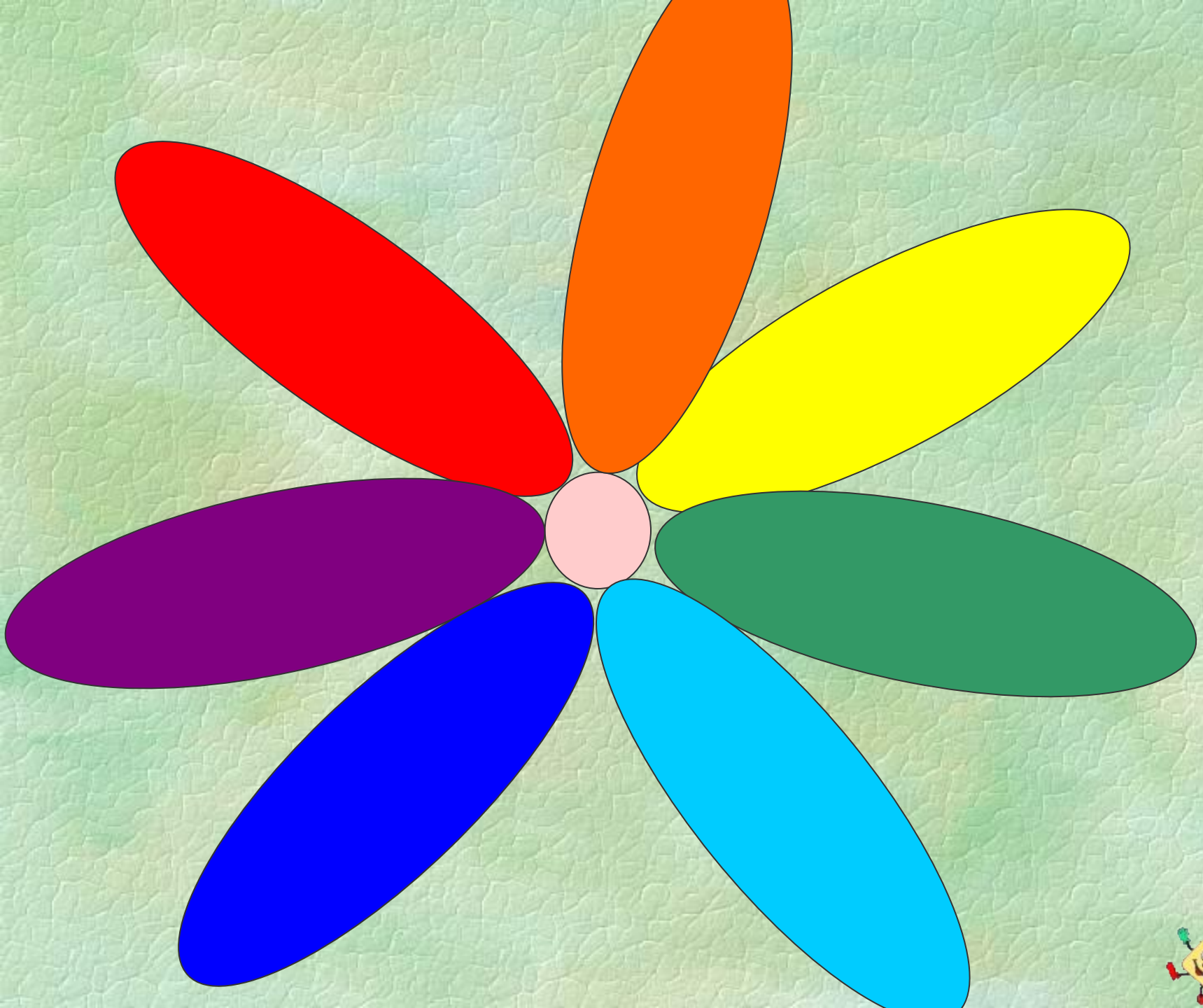

Задание, которое диктует учитель	Записи в тетрадях учащихся

45 361+2 741 439

6 478 497+5 954 502

922 564 – 723 154

564 589 - 57 175

48 489+72 655

252 245+4 728 088

1 925 908 – 71 414

ПРАВИЛО

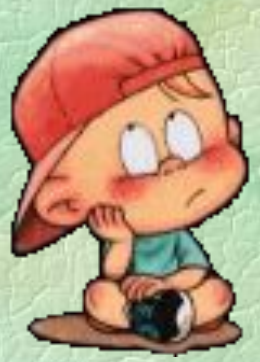

- **При сложении и вычитании многозначные числа записывают в столбик так, чтобы цифры одноименных разрядов были записаны друг под другом.**

_347 284

56 147

291 137

Заполните таблицу

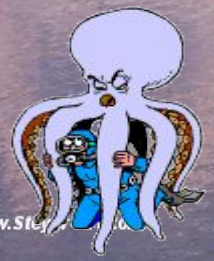

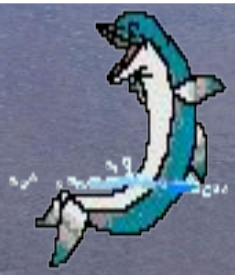

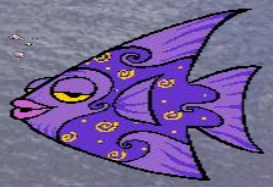

США – 3 820 км. Дунай – 1 954 км.
Оринако – 2 730 км. Амазонка – 6 400 км.
Нил – 6 671 км. Висла – 1 047 км.
Сена – 776 км. Ганг – 2 700 км.
Муррей – 2 570 км.

самая длинная и самая короткая?

Река	Амазонка	Висла	Ганг	Дунай	Муррей	Нил	Ориноко	Сена
Длина, км	6 400	1 047	2 700	2 850	2 570	6 671	2 730	776

Решите задачу.

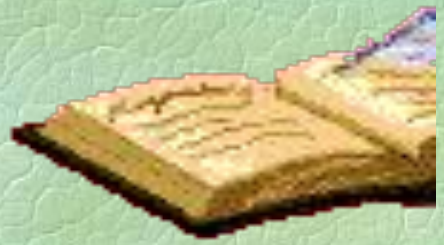

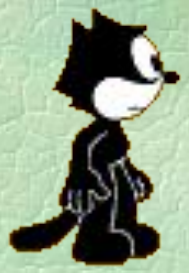

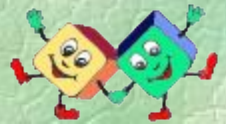

Кот Черныш приобрёл на рынке фрукты трёх сортов: пельсианы, рангаты и кабриосы. За всю покупку Черныш заплатил 1780 юке. Определите стоимость экзотических фруктов каждого вида, если пельсианы и рангаты стоили вместе1250 юке, а кабриосы и пельсианы – 1084 юке.

Физкультминутка.

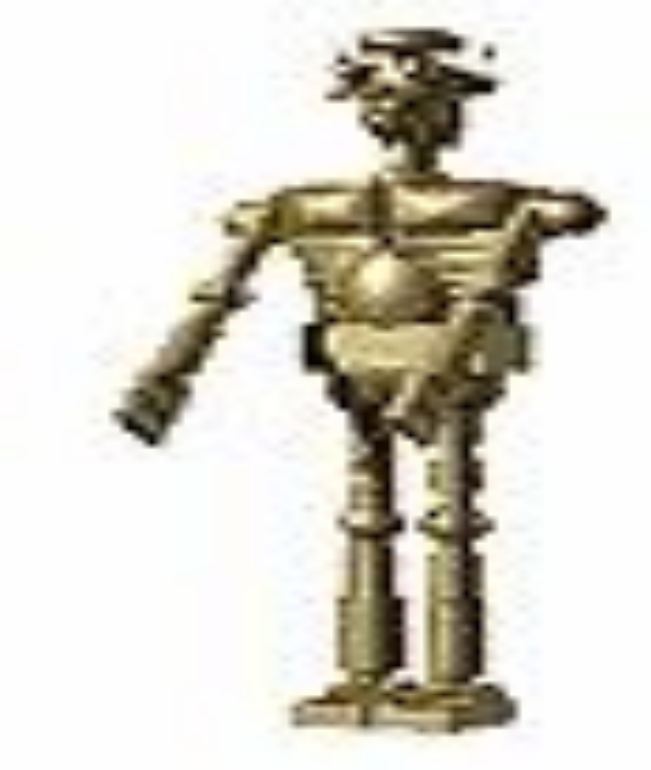

РОБОТ ДЕЛАЕТ ЗАРЯДКУ
И СЧИТАЕТ ПО ПОРЯДКУ:
РАЗ – КОНТАКТЫ НЕ ИСКРЯТ,
ДВА – СУСТАВЫ НЕ СКРИПЯТ,
ТРИ – ПРОЗРАЧЕН ОБЪЕКТИВ,
Я ИСПРАВЕН И КРАСИВ.
РАЗ,ДВА,ТРИ,ЧЕТЫРЕ,ПЯТЬ-
МОЖНО К ДЕЛУ ПРИСТУПАТЬ !

1)

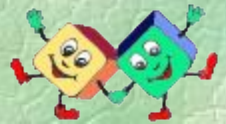

Страница 53, №172 (устно)

2) Вычислите:

5 243*128 =671 104

4 359*700 =3 051 300

7 051*503 =3 546 653

4 506*4 110 =18 519 660

Решите задачу.

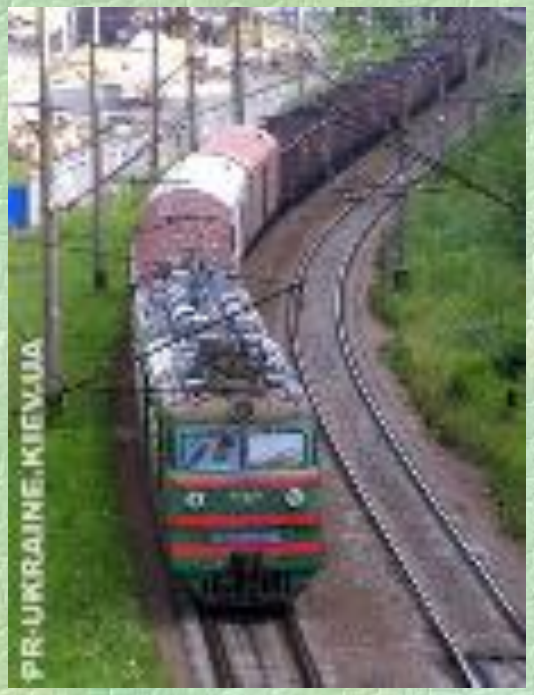

- Необходимо перевезти зерно от элеватора до мелькомбината. Железная дорога предоставила для этого 12 составов по 35 вагонов в каждом. Сколько тонн зерна перевезут на комбинат, если в каждый вагон помещается 46 000 кг зерна?

Решите задачу.

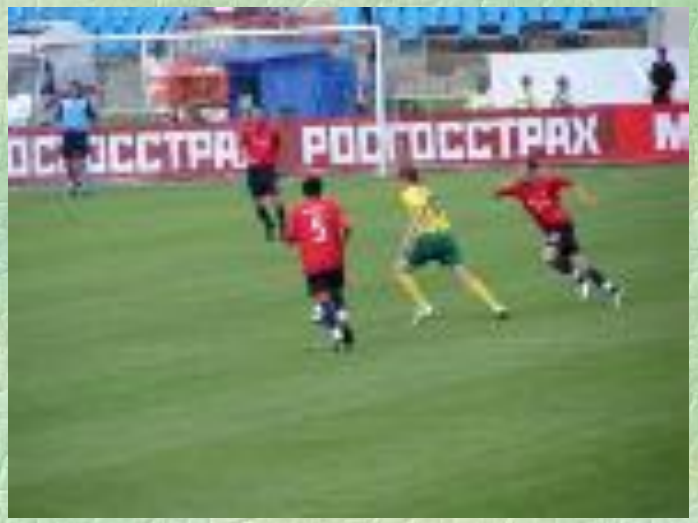

- На футбольном матче присутствовали 15 936 человек. 2 105 из них уплатили за вход по 125 рублей, 4 731 – по 50 рублей, а остальные – по 35 рублей. Найдите сумму выручки от продажи билетов на этот матч.

МОЛОДЦЫ!

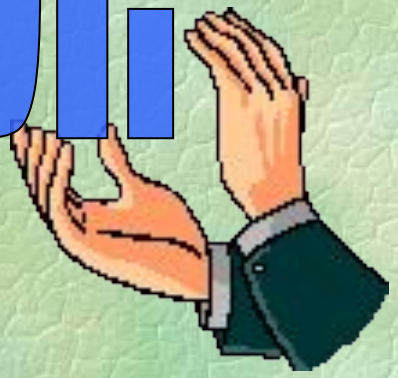

Домашнее задание: № 169, 174

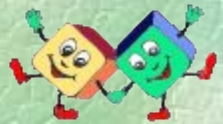