Десятичные дроби

Десятичная запись дробных чисел

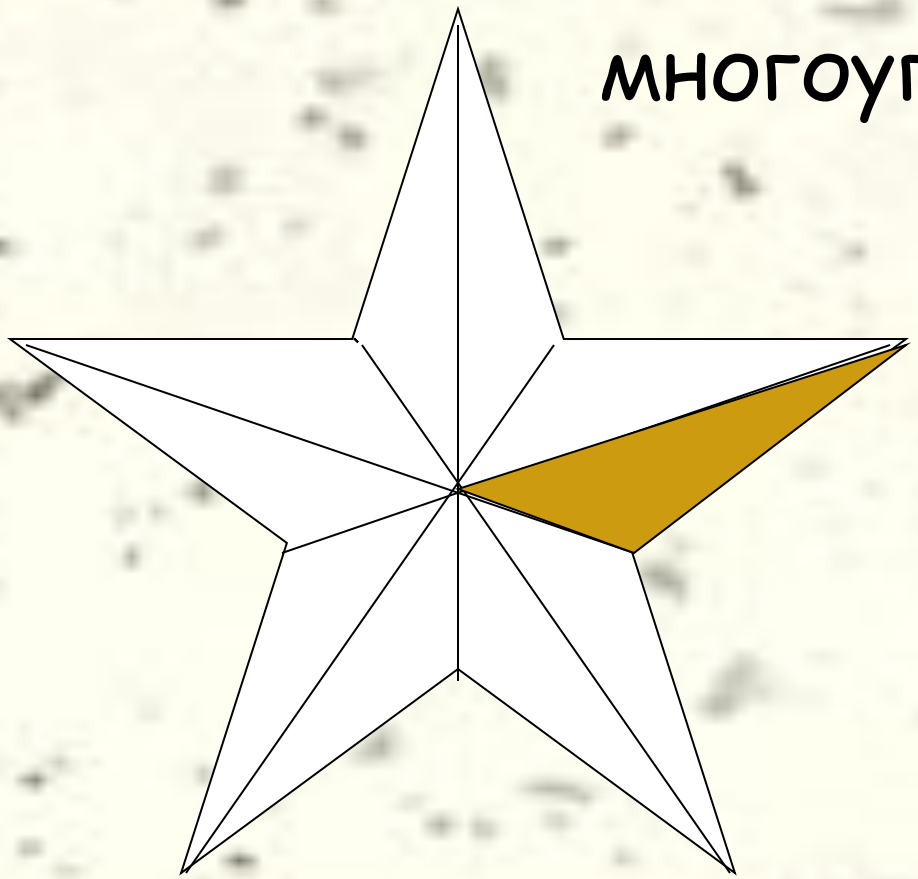

Запишем обыкновенной дробью, какая часть площади многоугольника закрашена.

многоугольника

$$\frac{1}{10}$$

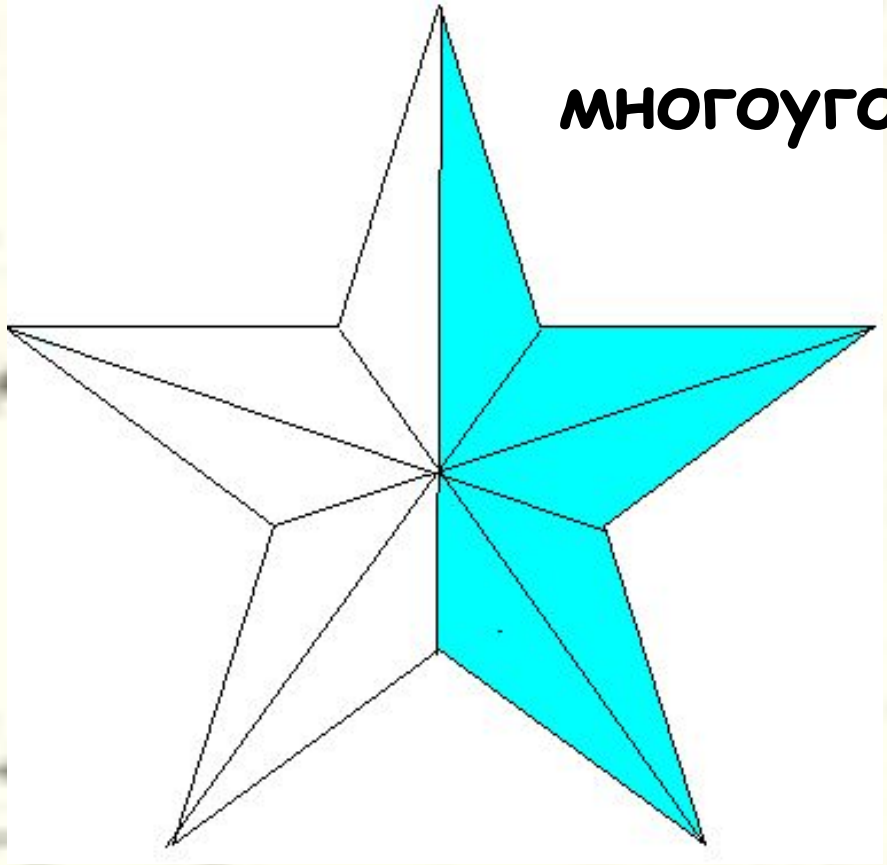

Запишем обыкновенной дробью, какая часть площади многоугольника закрашена.

$$\frac{5}{10}$$

многоугольника

Какую часть ромашки составляют лепестки?

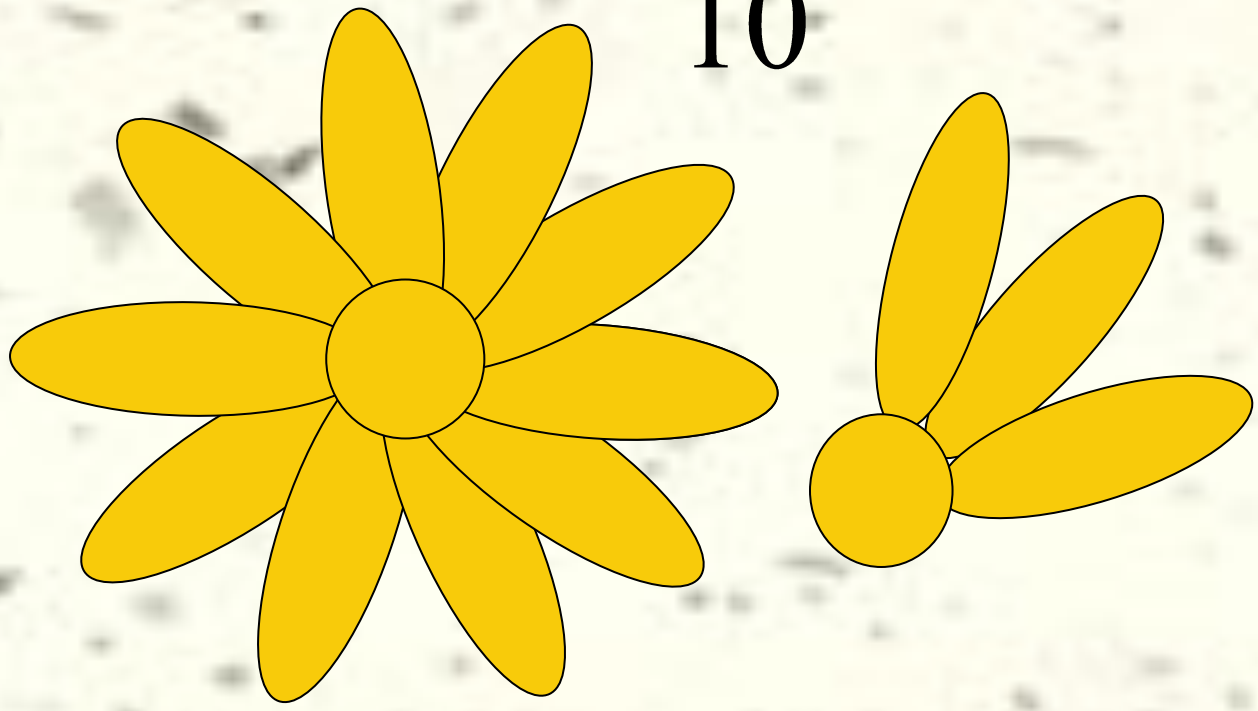

$1\frac{3}{10}$ ромашки

Дробные числа.

- Число, которое в 10 раз меньше 1, будем называть **десятой**.
- Число, в 100 раз меньшее 1, будем называть **сотой**.
- Число, которое в 1000 раз меньше 1, будем называть **тысячной**.
- Число, в 10 000 раз меньшее 1, будем называть **десятитысячной**.
- И т. д.

Муравей, который спешил домой, прошагал 5м да еще отрезок в 1 дм 2см

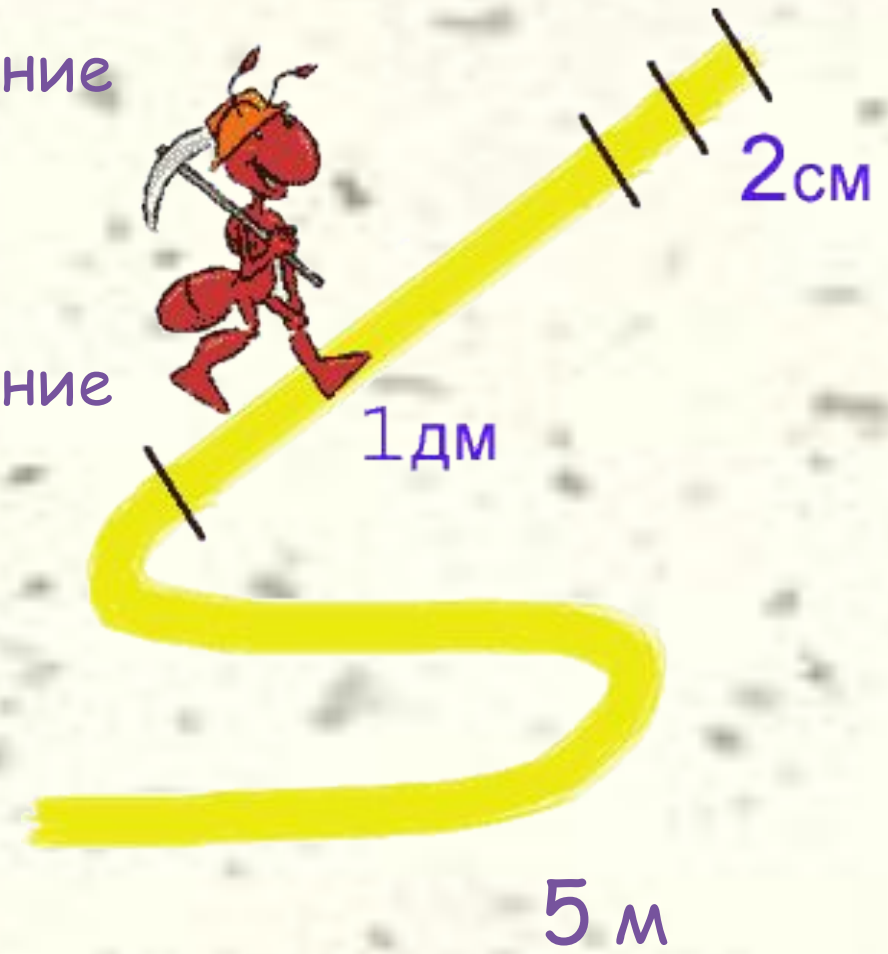

Итак, он прошел расстояние в 5м да еще 1 дм 2 см.

Итак, он прошел расстояние в 5м да еще 1 дм 2 см.

Можно записать и так:

5м и 1 десятая 2 сотых метра.

Десятичная запись числа.

Дробные числа со знаменателями 10, 100, 1000 и т.д. можно записывать так же, как натуральные числа в десятичной системе. Надо только вместо слов «да еще» поставить запятую:

5, 12 метра

Запишем обыкновенные дроби в виде десятичных:

$$1\frac{3}{10} = 1{,}3$$

$$\frac{1}{10} = 0{,}1 \qquad \frac{5}{10} = 0{,}5$$

Задание.

- Запишите в виде десятичной дроби:

$$3\frac{1}{10} \quad 4\frac{9}{10} \quad 18\frac{35}{100} \quad 8\frac{7}{100}$$

$$67\frac{732}{1000} \quad 12\frac{89}{1000} \quad \frac{25}{100} \quad \frac{75}{1000}$$

Проверьте себя:

3,1 4,9 18,35 8,07

67,732 12,089

0,25 0,075

Желаем успехов!